Интегрированный урок по географии и химии

Тема урока:

ЧЕРНАЯ МЕТАЛЛУРГИЯ

9 класс

5klass.net

Черная металлургия

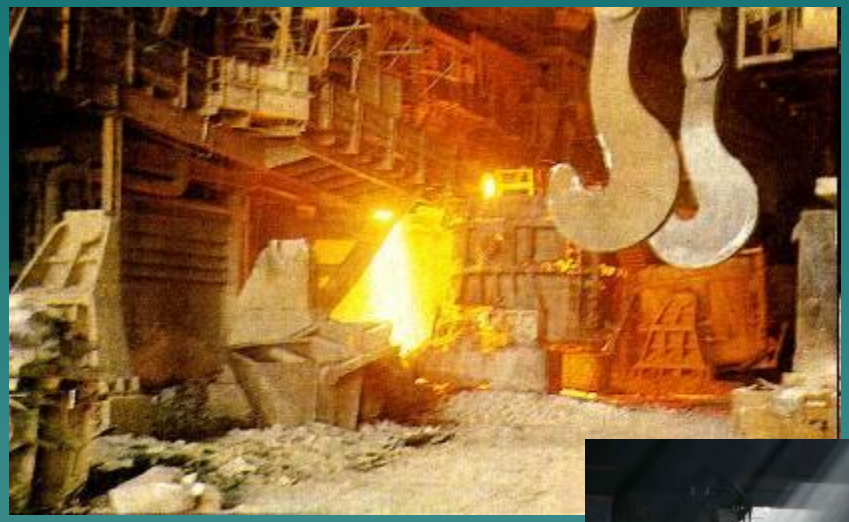

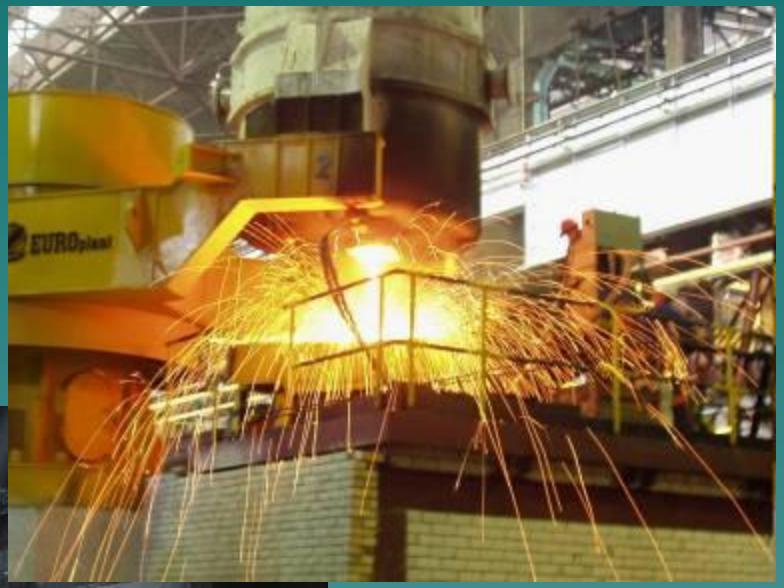

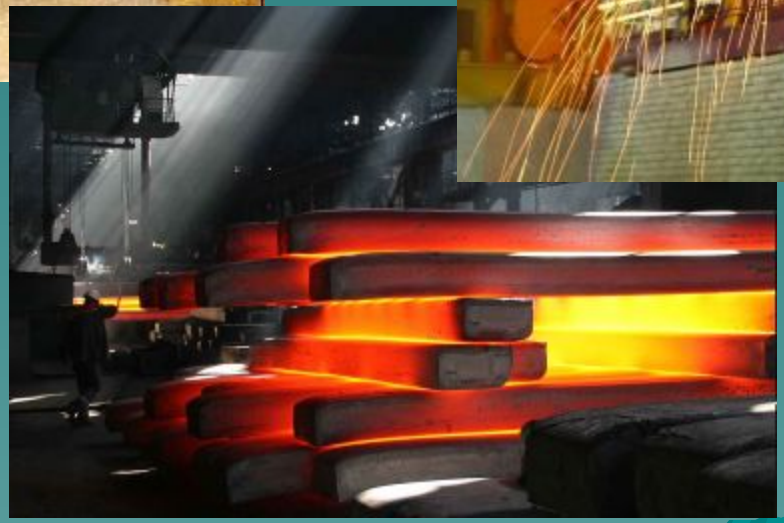

Это производство - чугуна и стали

Из чугуна и стали изготавливают:

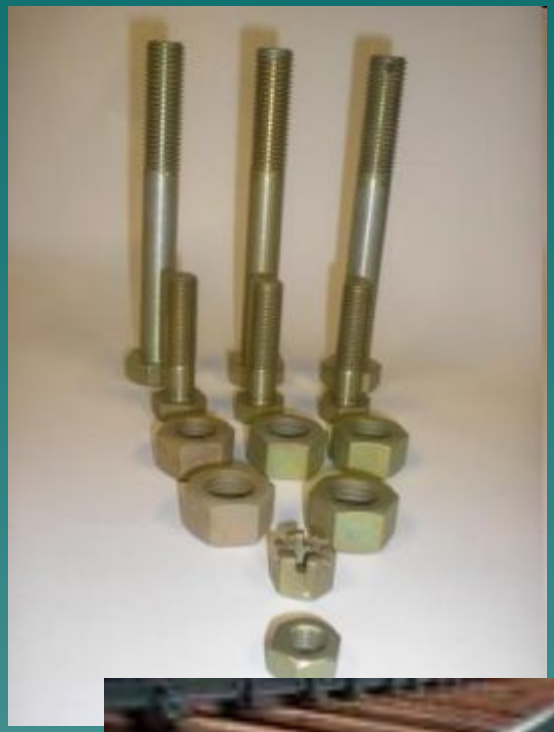

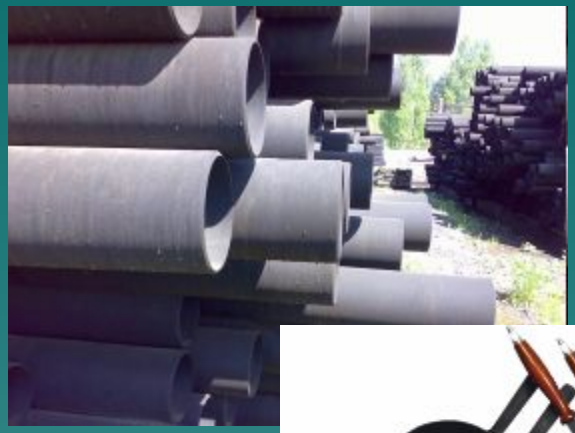

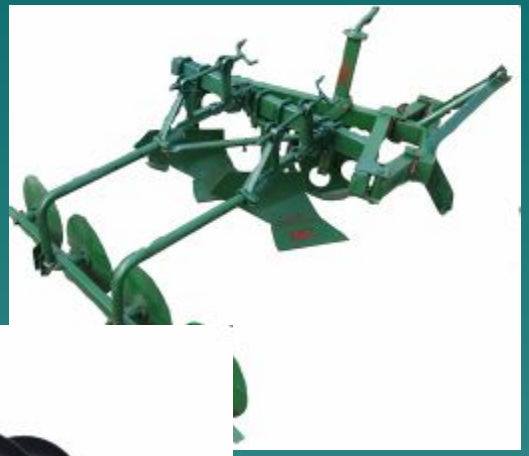

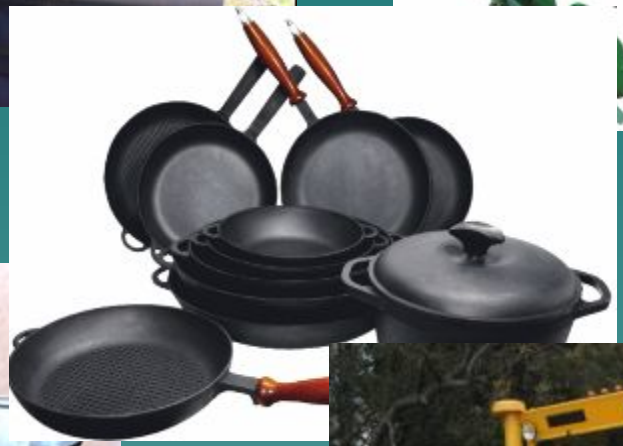

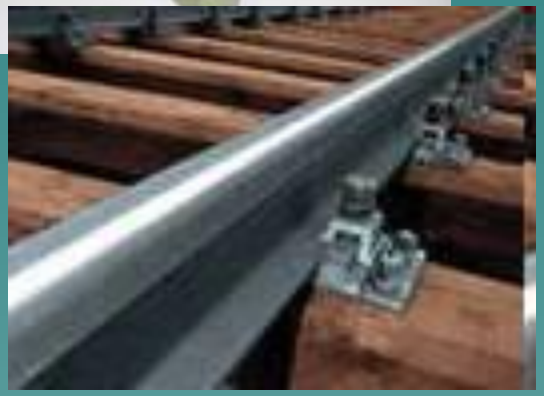

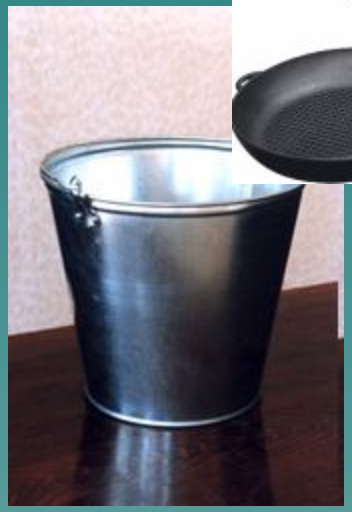

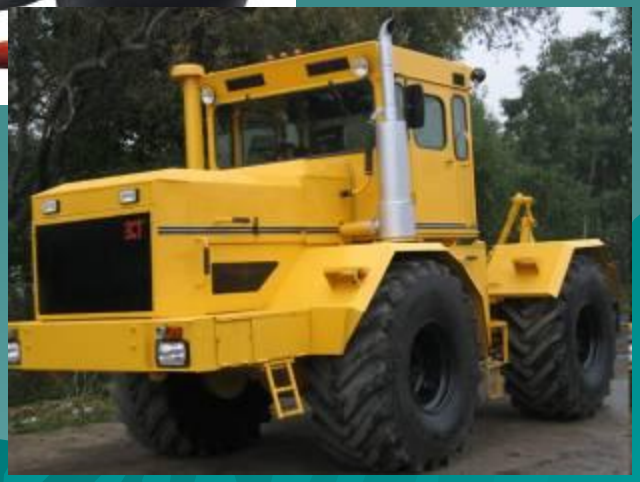

Самое важное сырье для черной металлургии:

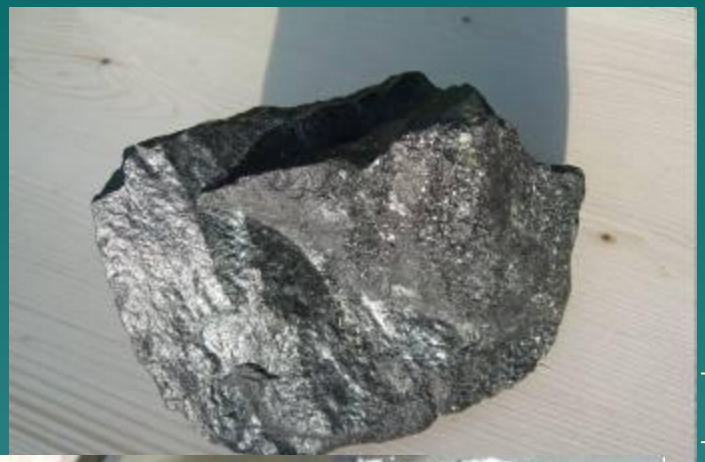

железная руда.

Ее главные минералы:

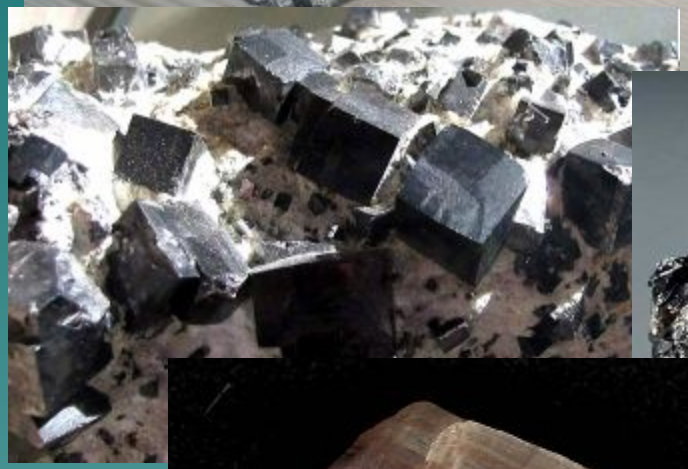

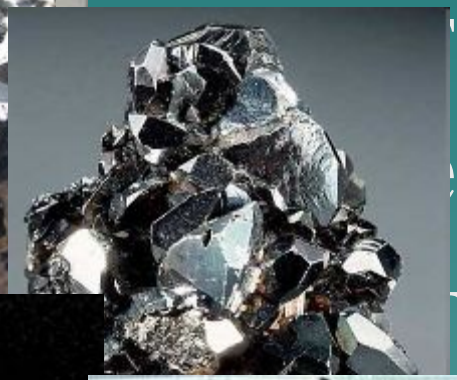

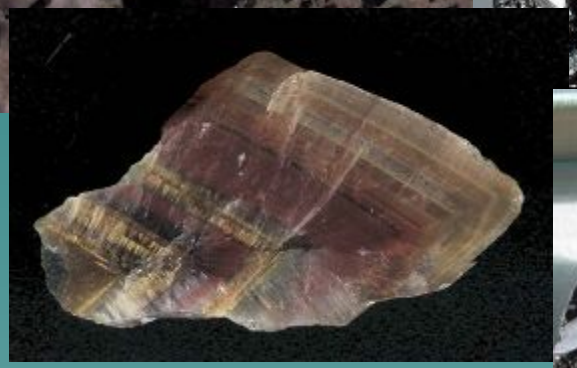

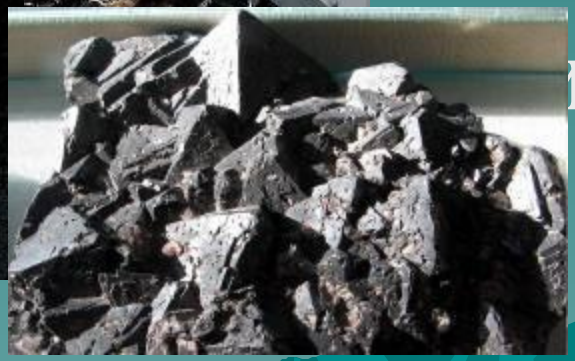

нетит,

матит,

етит,

ит.

Каменный уголь

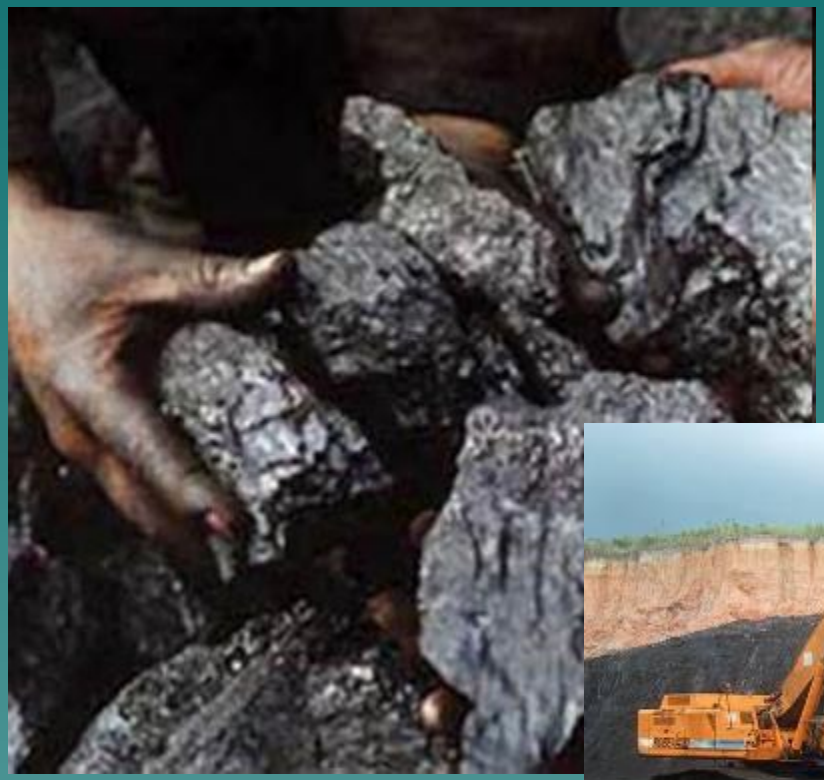

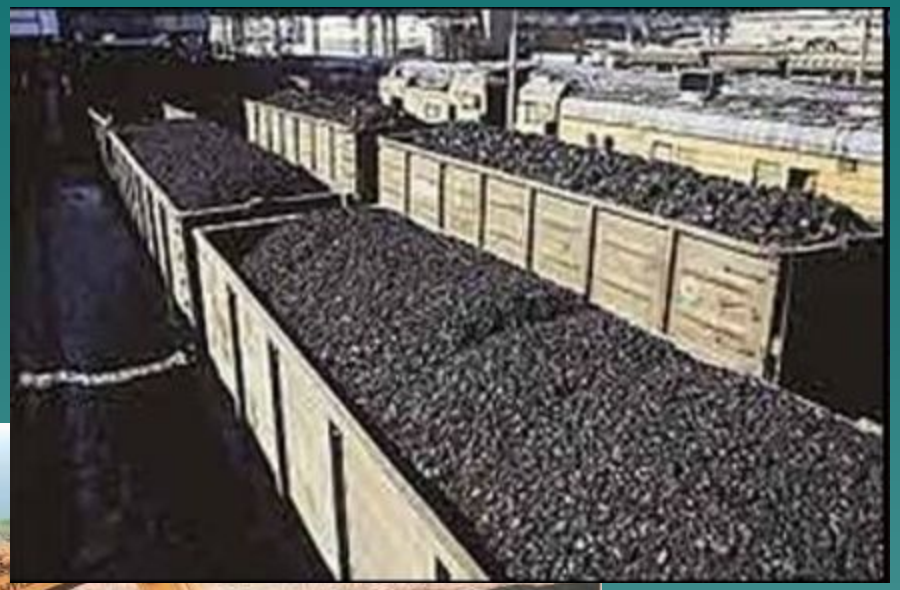

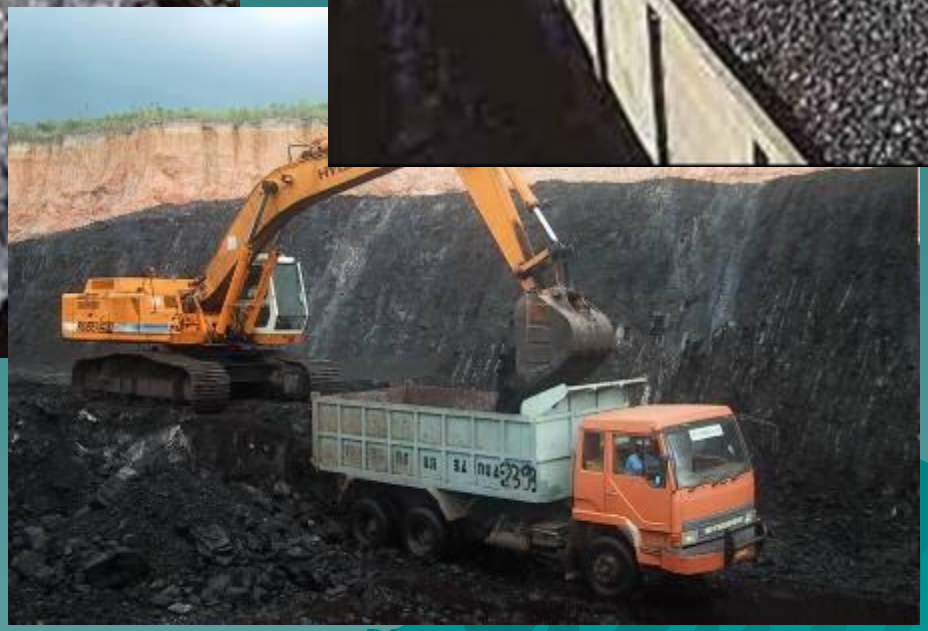

Чугун

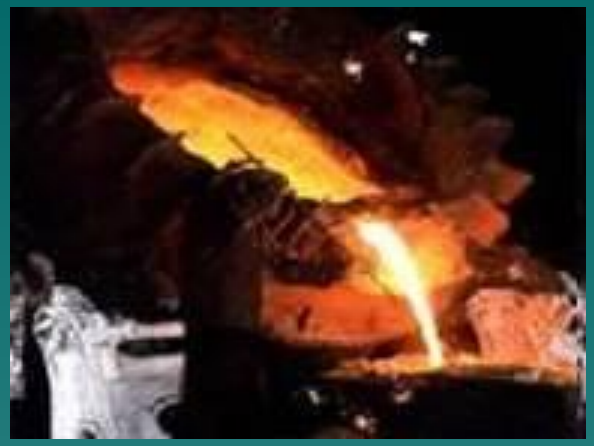

$$C + 0_2 = C0_2$$

$$C0_2 + C = 2\ CO$$

$$Fe_2O_3 + 3CO = 2\ Fe + 3C0_2$$

диоксид кремния - SiO_2

известняк - $CaCO_3$

$$CaCO_3 = CaCO + C0_2$$

При взаимодействии ($CaCO$) с SiO_2 образуется $CaSiO_2$

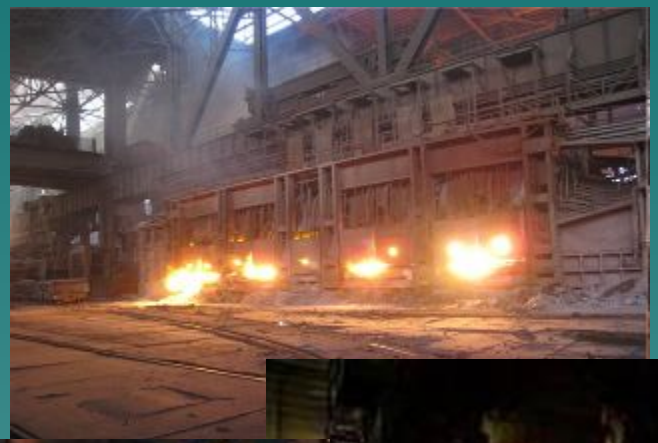

В современной металлургической промышленности сталь выплавляют в основном в трех агрегатах:

- в мартеновских печах,
- конвертерах,
- электрических печах.

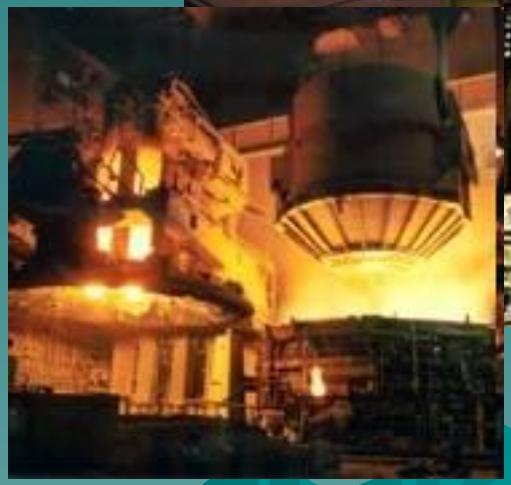

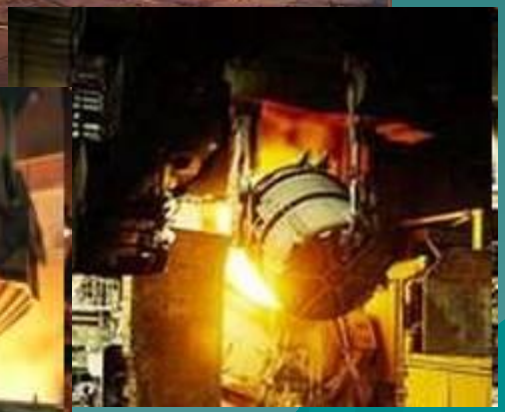

Кислородно-конвертерный метод

$Fe + 0_2 = 2\ FeO$

$FeO + C = Fe + CO$

$2FeO + Si = 2Fe + SiO_2$

$FeO + Mn = Fe + MnO$

$5FeO + 2P = 5Fe + P_2 0_5$

$FeO + Mn = Fe + MnO$

Основные центры производства

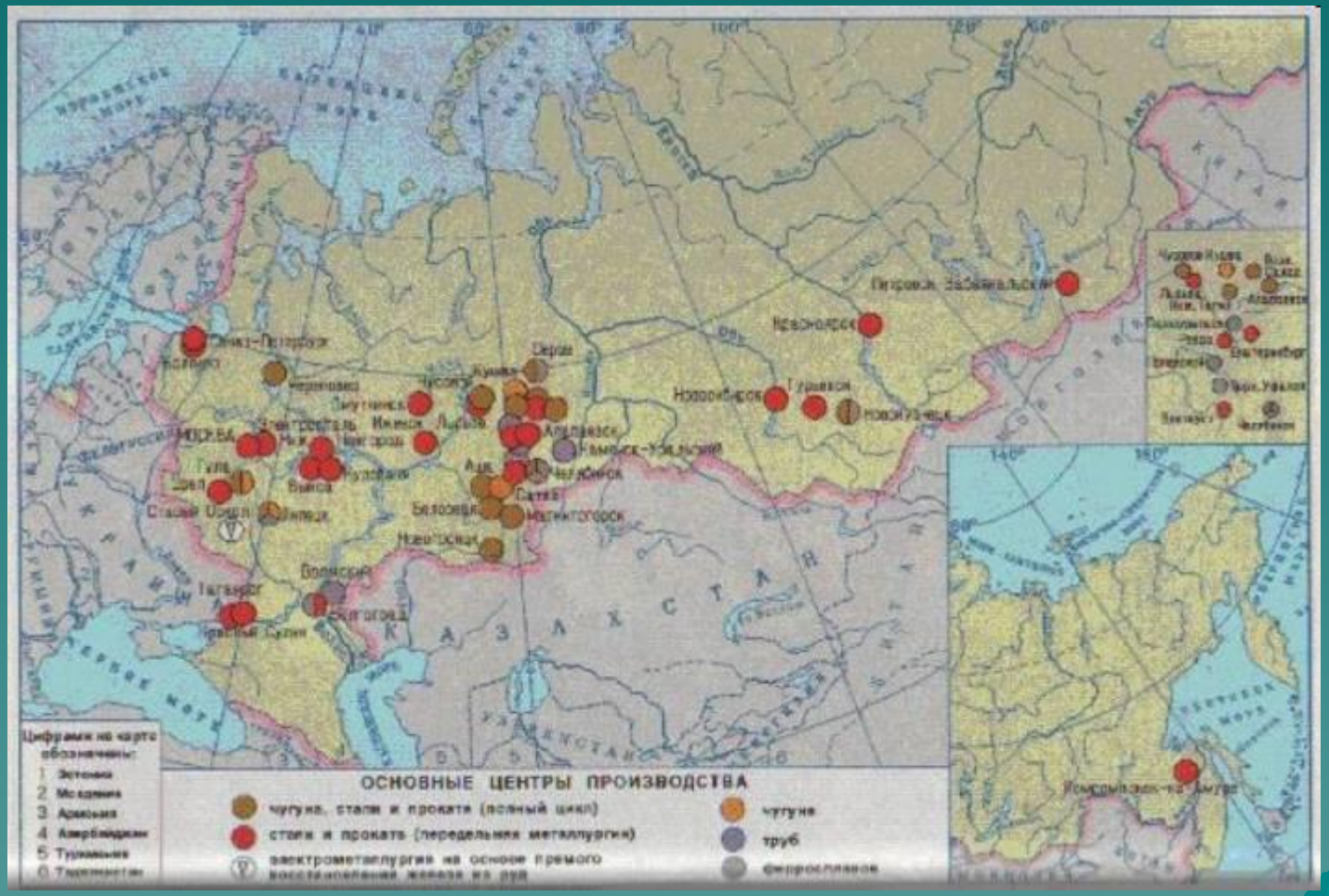

Задание

Коротко охарактеризовать основные металлургические районы по плану:

- **название,**
- **каменноугольный бассейн (бассейны),**
- **обеспечивающий район коксующимся углем,**
- **месторождения железной руды,**
- **крупнейшие центры.**

1 вариант

Уральский - Кузбасс, Кизел (Пермская область) - Кушва, Качканар, Магнитогорск, КМА, Кольский полуостров - Магнитогорск, Челябинск, Екатеринбург, Нижний Тагил, Чусовой.

2 вариант

Центральный - Воркута, Кузбасс - КМА, Костомукша (Карелия), Ковдор (Кольский полуостров), Оленегорек (Кольский полуостров) - Липецк, Череповец, Старый Оскол, Тула, Волгоград, Электросталь.

3 вариант

Сибирский - Кузбасс, Южно-Якутский бассейн - Темиртау (Казахстан), Таштагол (Кемеровская область), Рудногорск (Иркутская область), Ирбинское месторождение (Красноярский край) - Новокузнецк, Красноярск, Новосибирск.

Охарактеризовать следующие предприятия:

горно-обогатительный комбинат,
металлургический комбинат,
электрометаллургический завод и мини-завод.

Результаты внести в таблицу.

Тип предприятия	Особенности технологии и виды производимой продукции	Принципы размещения	Наиболее целесообразные районы (города) для размещения

Домашнее задание

1) п. 25 , на контурную карту нанести основные металлургические районы с крупнейшими металлургическими центрами: Уральский, Центральный, Сибирский металлургические районы.
2) По карте-схеме: «Экономика и проблемы экологии в России, на форзаце учебника определить промышленную специализацию городов со значительным загрязнением воздуха.