Графы

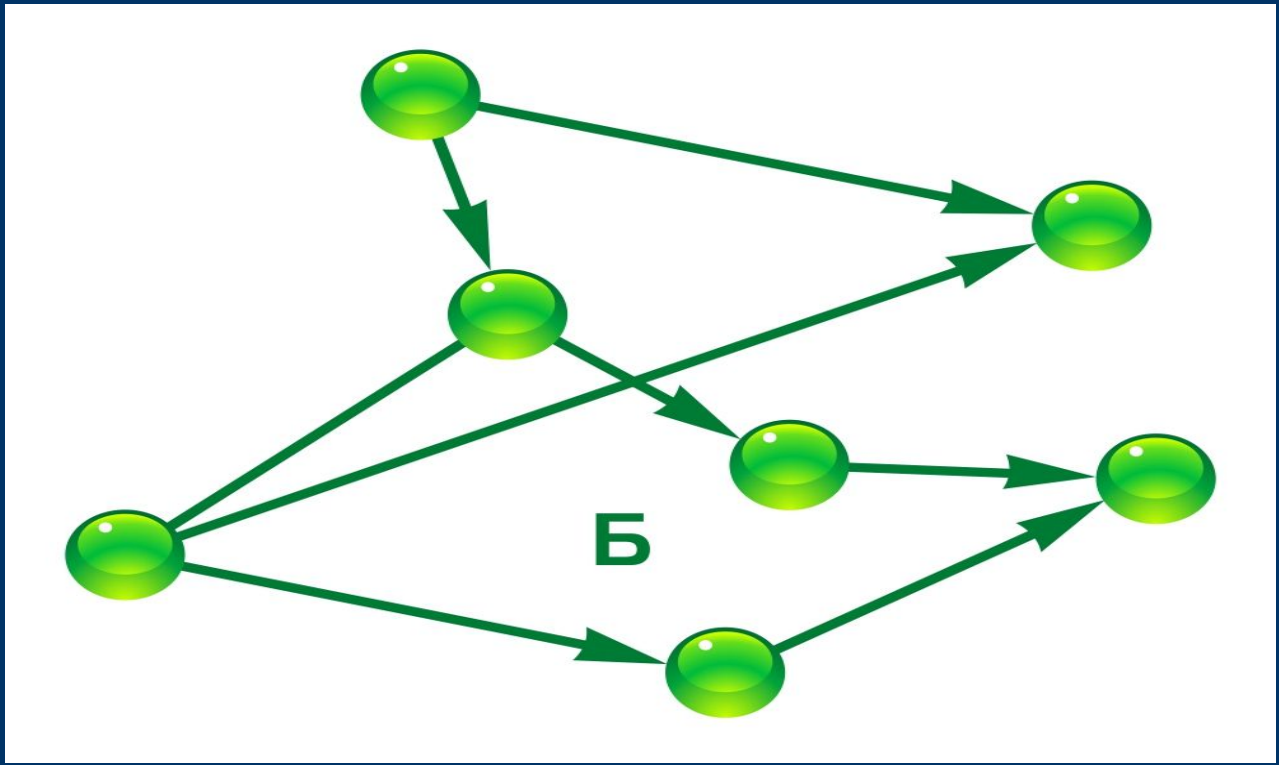

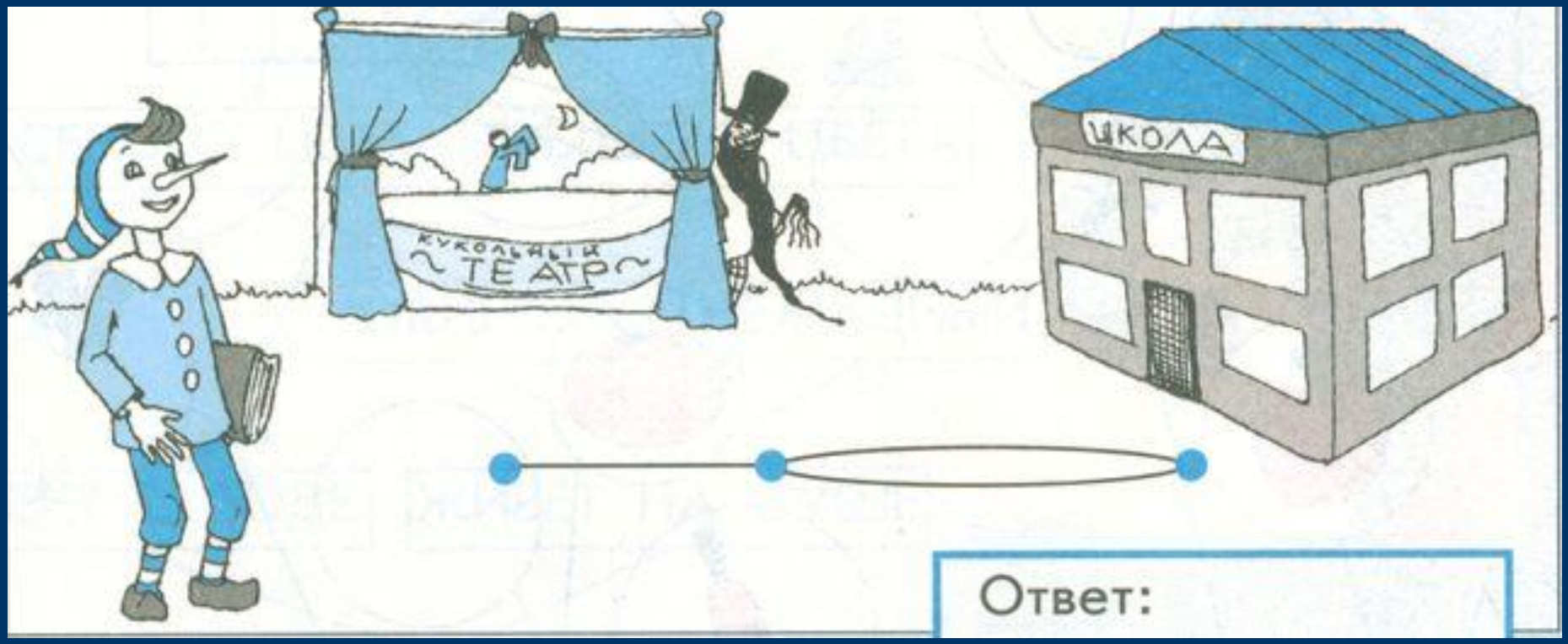

От каморки папы Карло до кукольного театра ведет одна дорога, а от кукольного театра в школу — две. Сколько различных путей от каморки до школы, если Буратино хочет обязательно зайти в кукольный театр

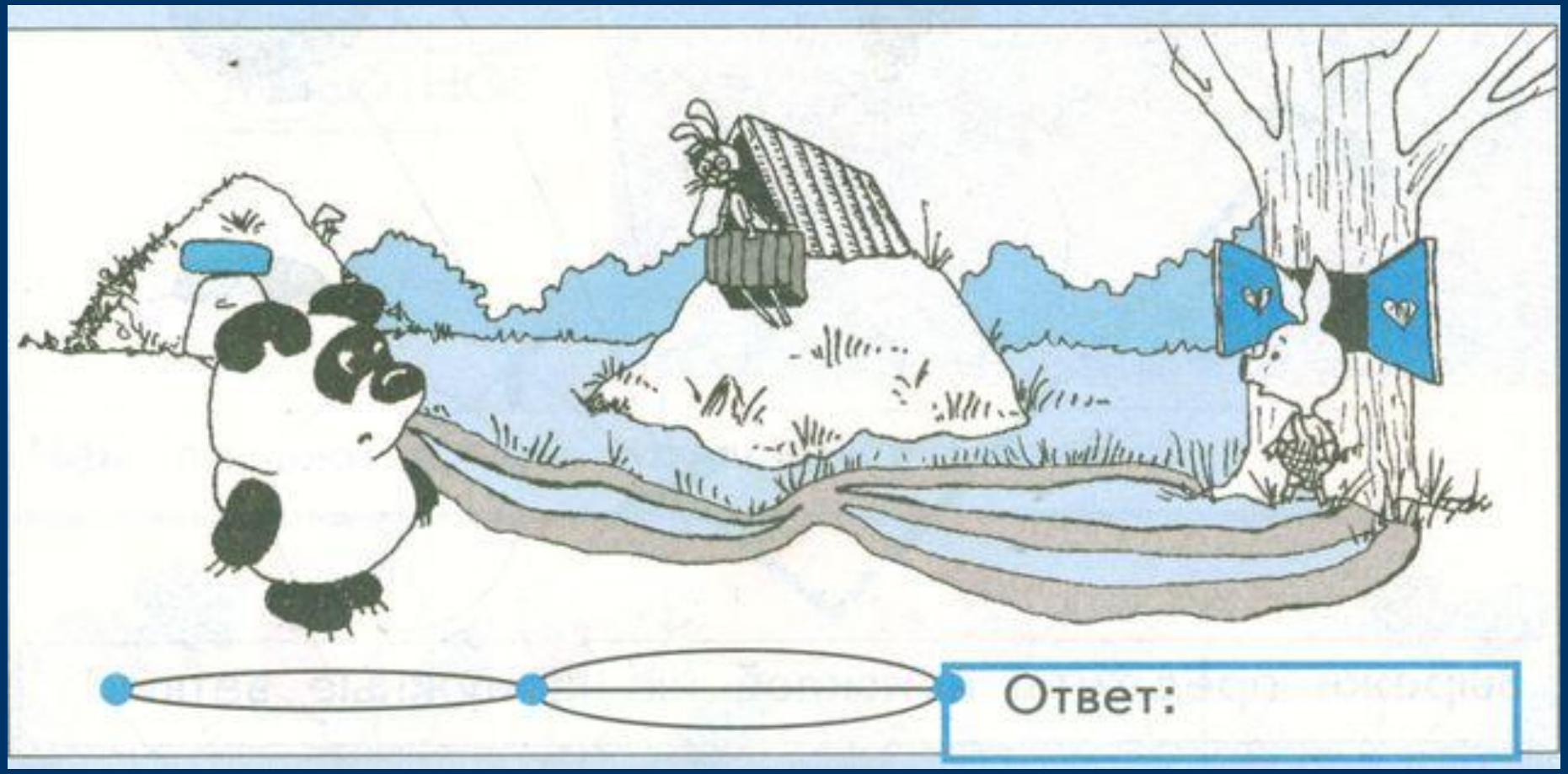

От Винни-Пуха до Кролика ведут две дороги, а от Кролика до пятачка — три. Сколько разчиных путей от Винни-Пуха к Пятачку, если надо зайти к Кролику

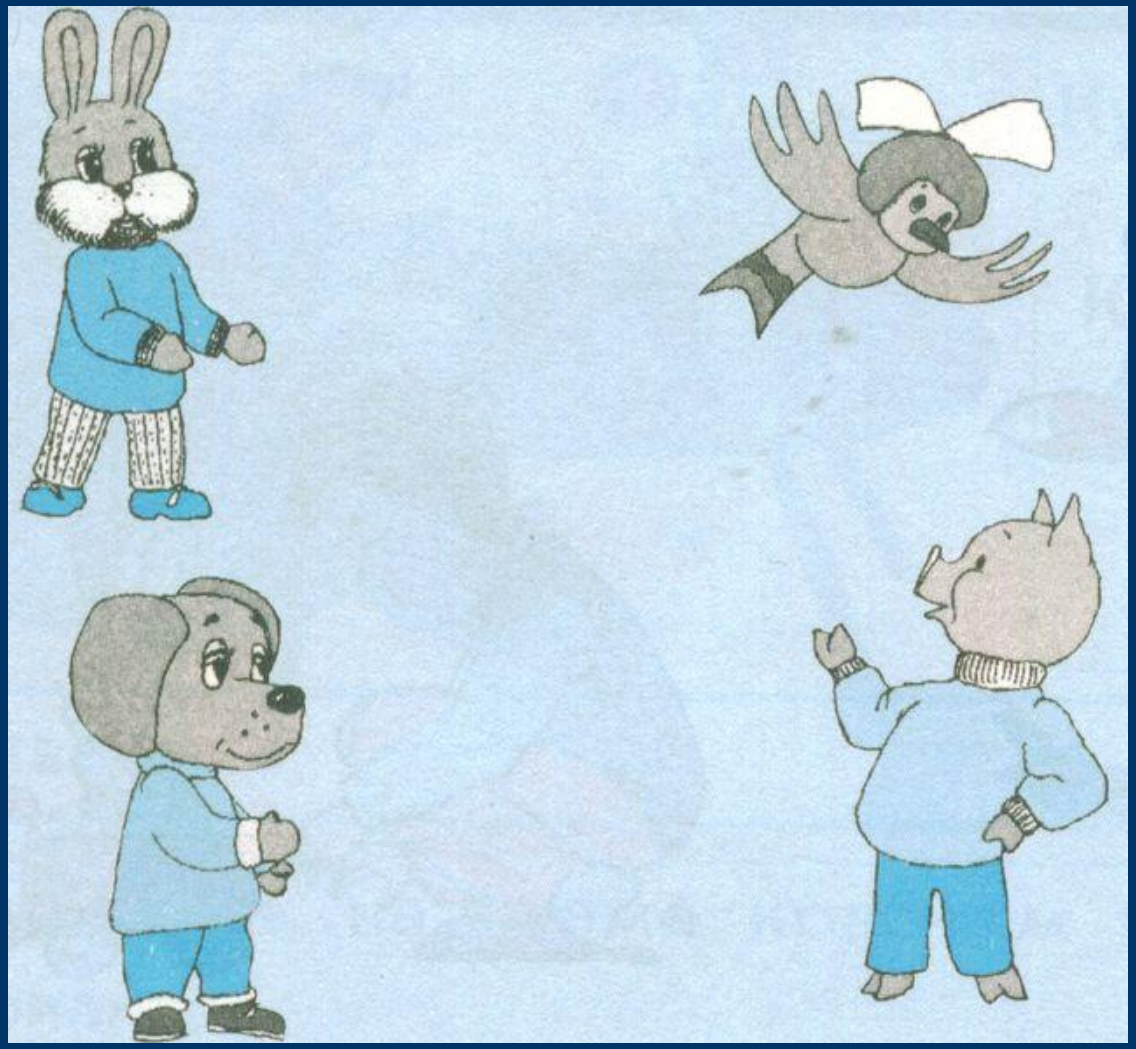

При встрече Филя, Хрюша, Каркуша т Степашка поздоровались друг с другом. Сколько всего было рукопожатий?

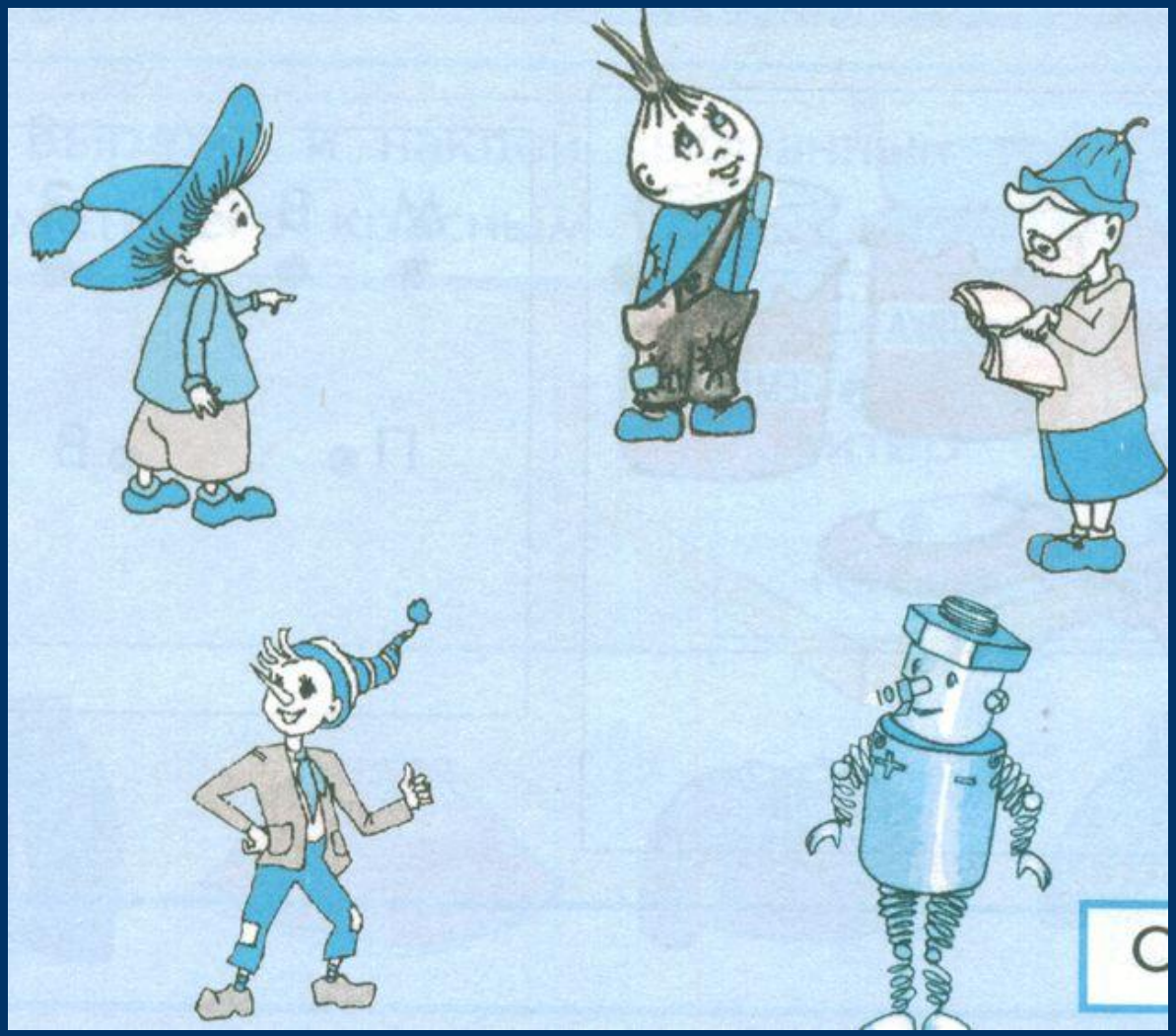

Пять веселых человечков решили сыграть в шашки. Сколько всего партий будет сыграно, если каждый с каждым должен сыграть по одному разу?

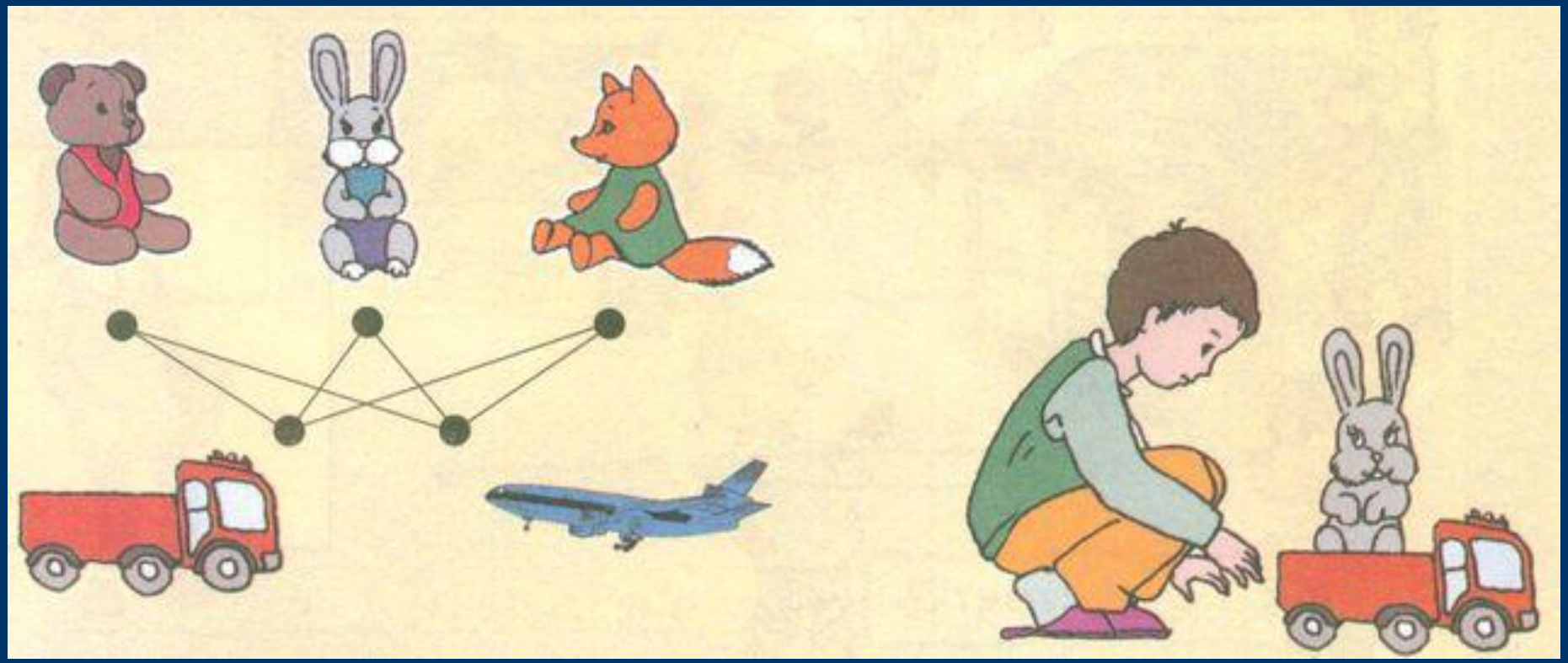

Малыш хочет выбрать один вид транспорта и посадить в него одного из своих друзей. Сколькими способами он может это сделать?

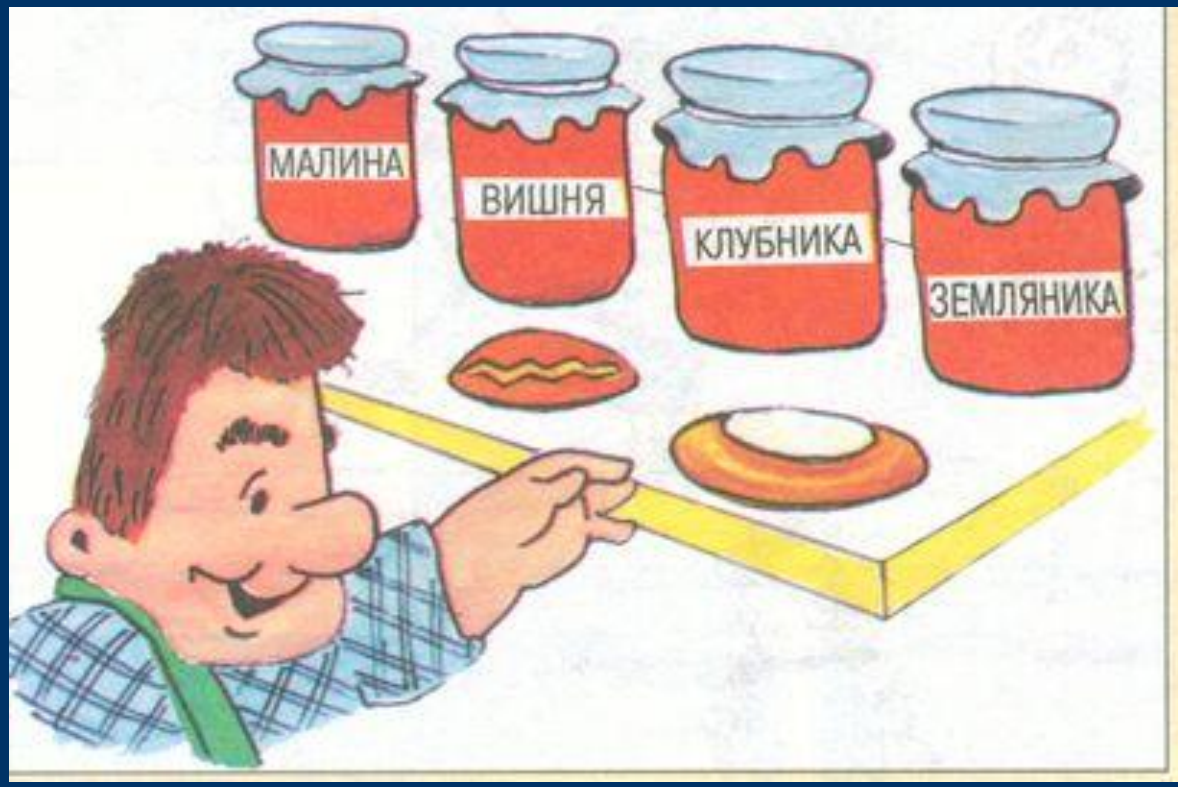

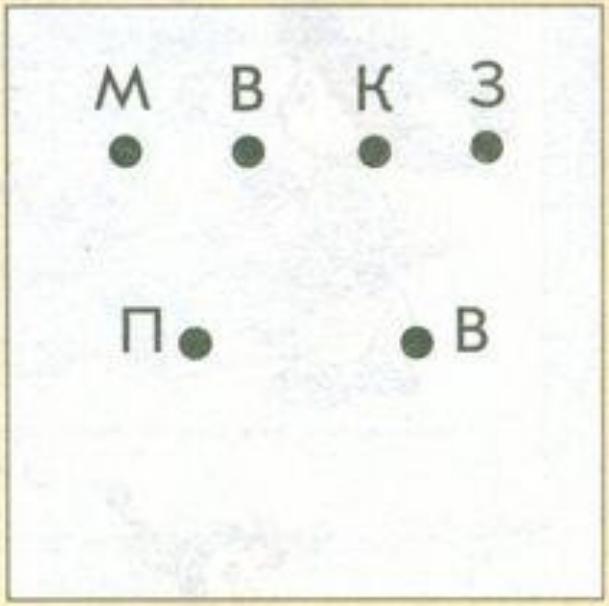

Карлсон может съесть пирожок или ватрушку с любым из четырех видов варенья. Сколькими способами он может это сделать? Нарисуте схему.