

Повторение.

В составе каких предметов и существ есть такие части?

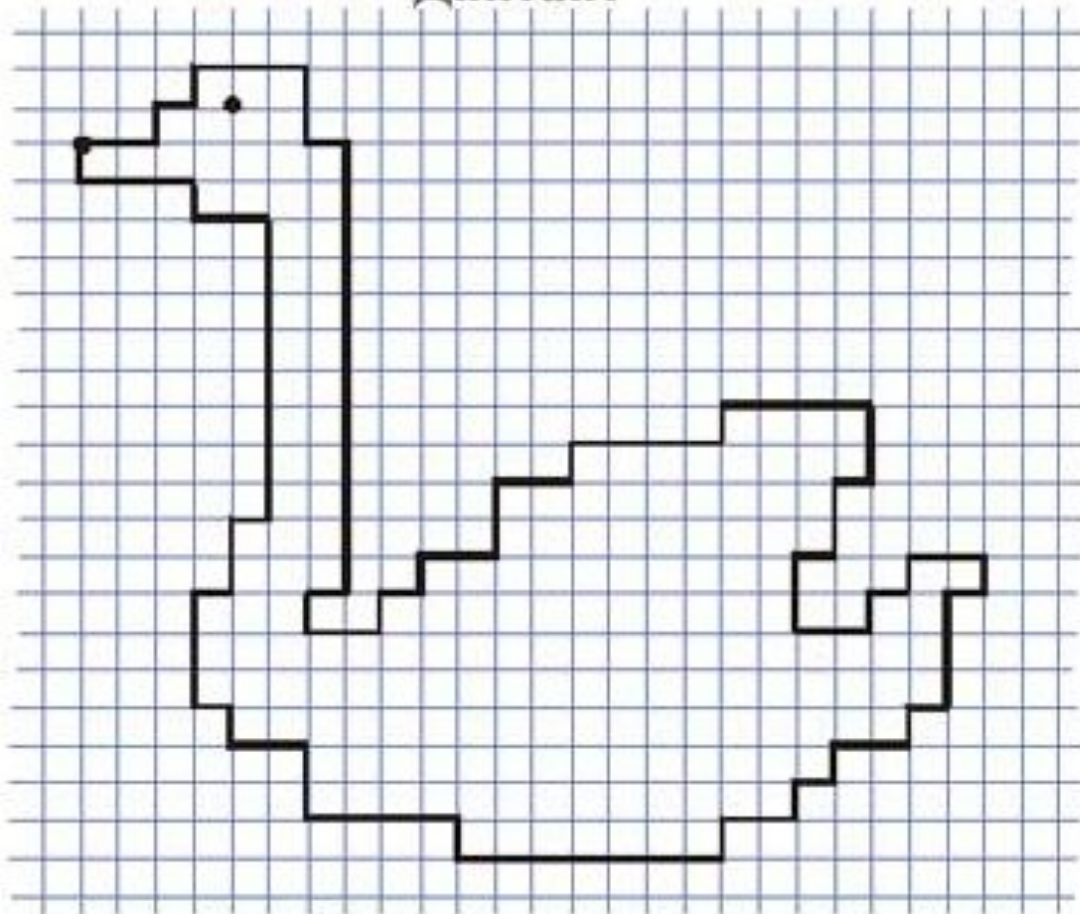
В составе
(Запиши как можно больше названий предметов и существ)
Отметь рисунок, на котором есть все перечисленные части.



кнопка _____
крышка _____
ручка _____
провода _____

КТО ЭТО?

Диктант

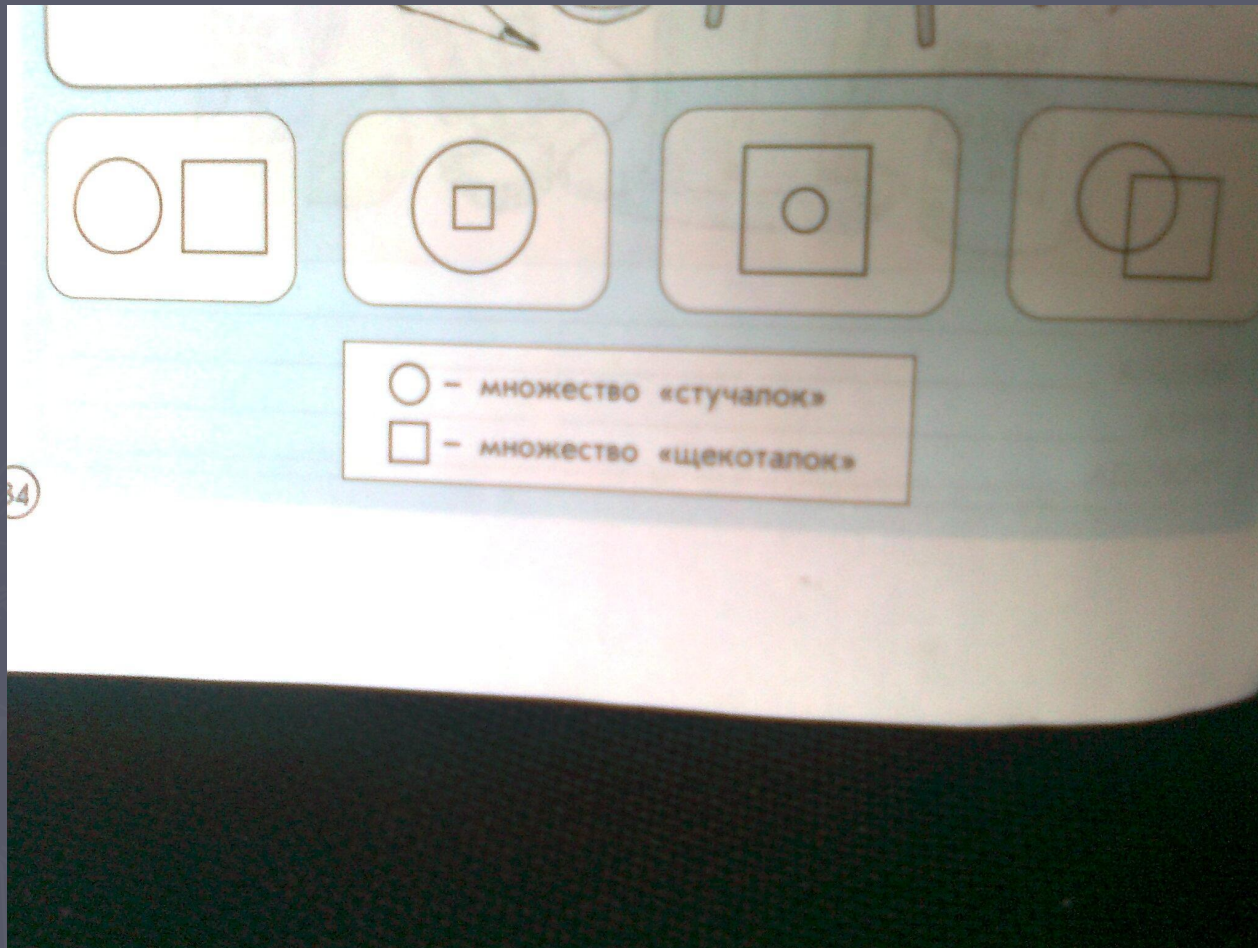


Что стучит и что
щекочет?


Поставь красную галочку рядом с предметом, которым можно постучать. И синюю галочку с предметами, которыми можно постучать.



Найди правильный рисунок из фигур и закрась на нём круг красным, а квадрат синим.




Какие предметы и существа могут выполнять такие действия?




Запиши как можно больше предметов, которые могут звенеть, и таких, которые могут будить.

8.

8.



○ - множество «звонелок»
□ - множество «будилок»



24

The image shows a worksheet for a set theory exercise. At the top, there are two boxes labeled '8.' containing Venn diagrams. The first box shows two disjoint sets: a circle and a square. The second box shows a square set containing a circle set. The third box shows a circle set containing a square set. The fourth box shows two overlapping sets: a circle and a square. Below these diagrams is a legend: a circle represents the set of 'звонелок' (ringing objects) and a square represents the set of 'будилок' (waking objects). Below the legend is a cartoon illustration of a noisy morning scene. A woman is sitting up in bed, looking startled. A man is standing by the bed, playing a trumpet. A dog is barking. A rooster is crowing. The scene is set in a bedroom with a window and curtains.

