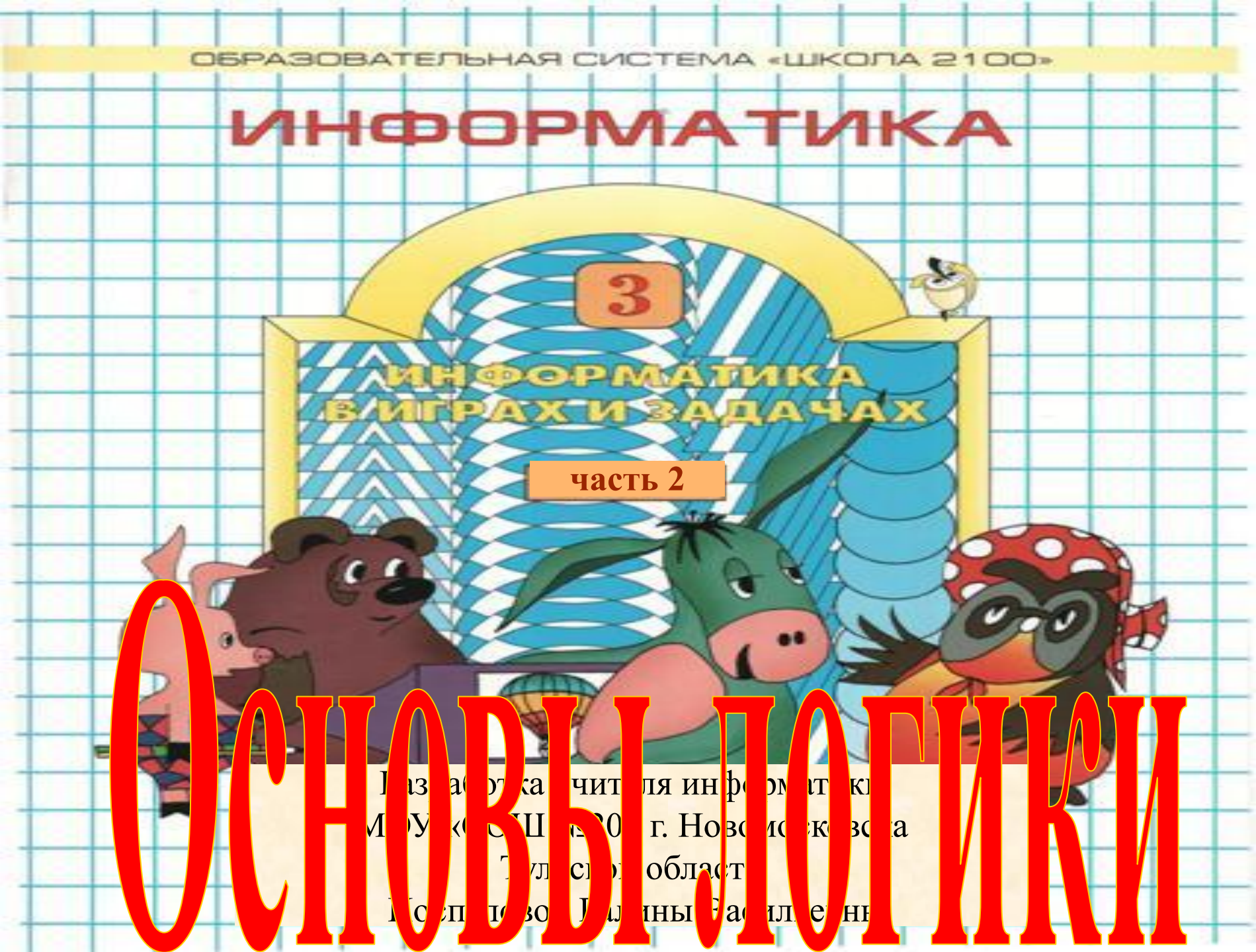

Основы логики

Разработка учителя информатики
МБУ «СОШ №20» г. Новомосковска
Тульской области
Коспиповой Галины Васильевны

Аналогичная закономерность.

Презентация к уроку информатики в 3 классе по программе А.В.Горячева

(IV четверть 4 урок)

Проверка домашнего задания

18

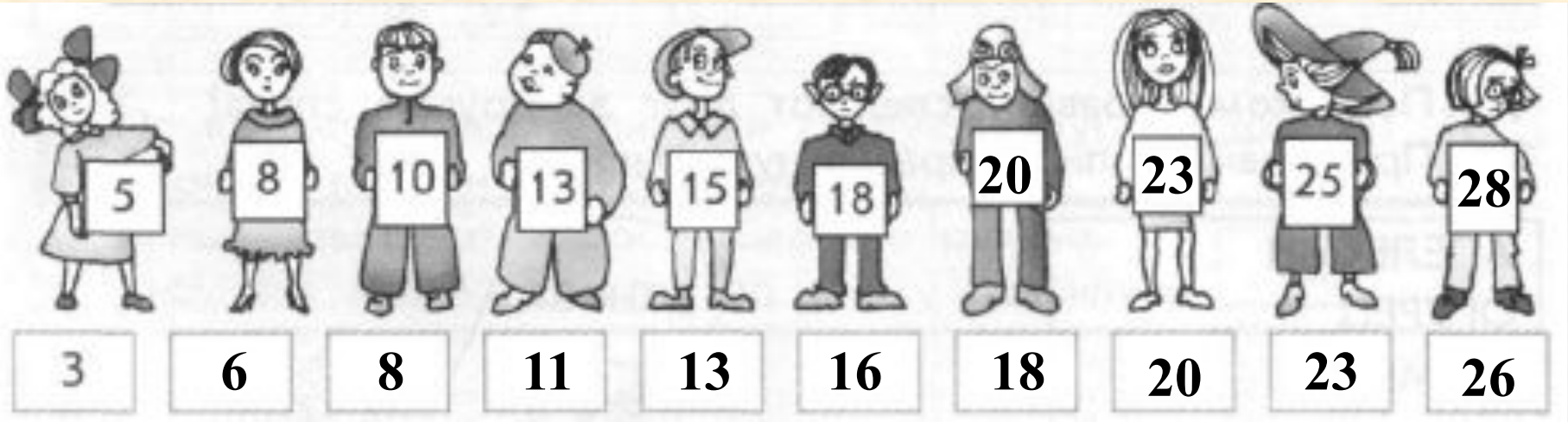

Впиши числа на пустых карточках.
Придумай похожее правило и впиши в клетки второй ряд чисел, начиная с числа 3.

20

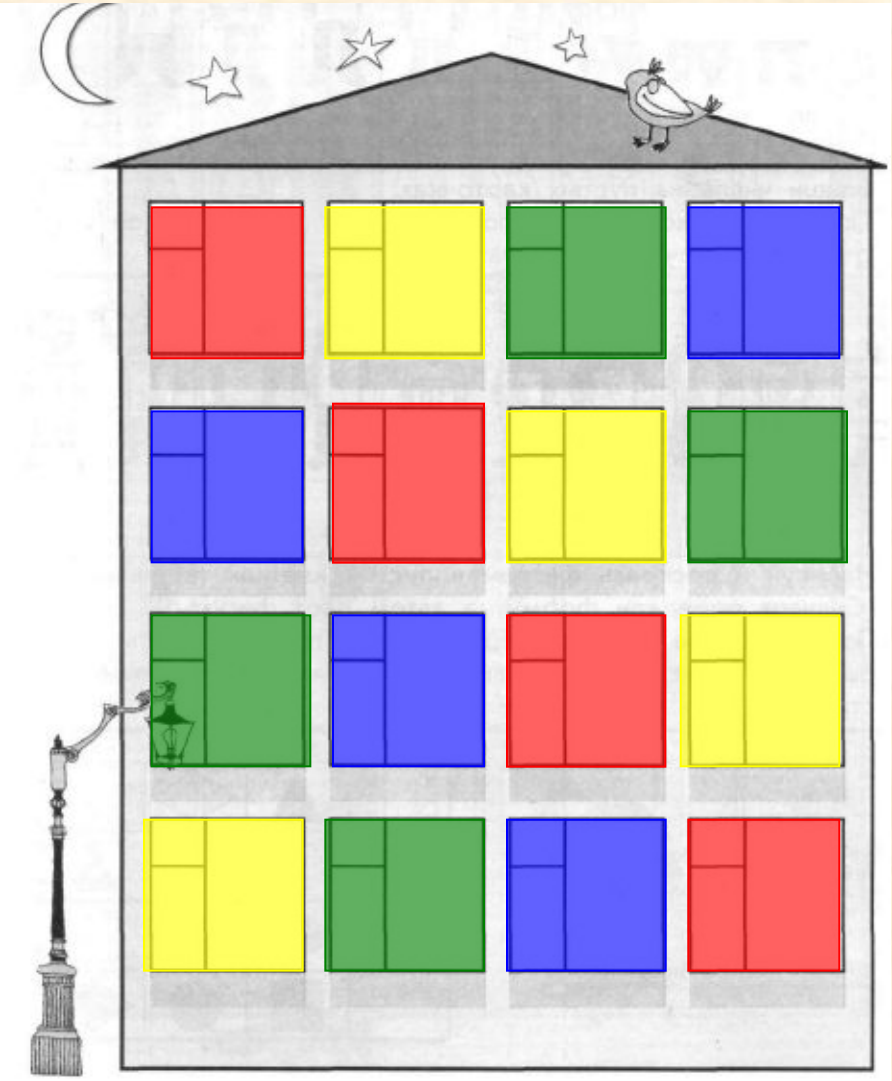

Заполни пустые клетки таблицы с числами. Раскрась по такому же правилу четырьмя цветными карандашами все окна в доме.

1	2	3	4
4	1	2	3
3	4	1	2
2	3	4	1

1 - красный

2 - жёлтый

3 - зелёный

4 - синий

22

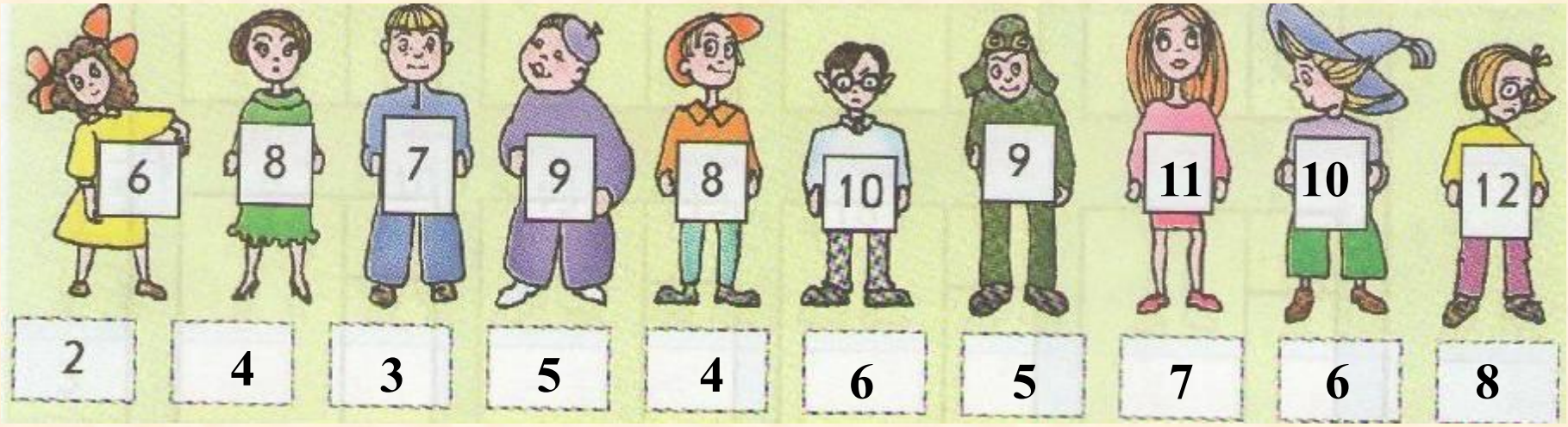

Впиши числа на пустых карточках.
Придумай похожее правило и впиши в клетки второй ряд чисел, начиная с числа 2.

Такое же или похожее правило

23

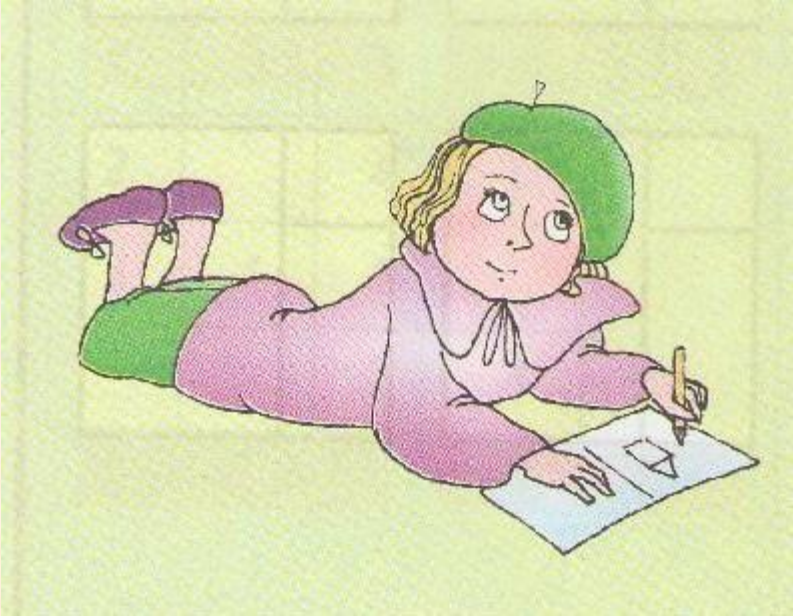

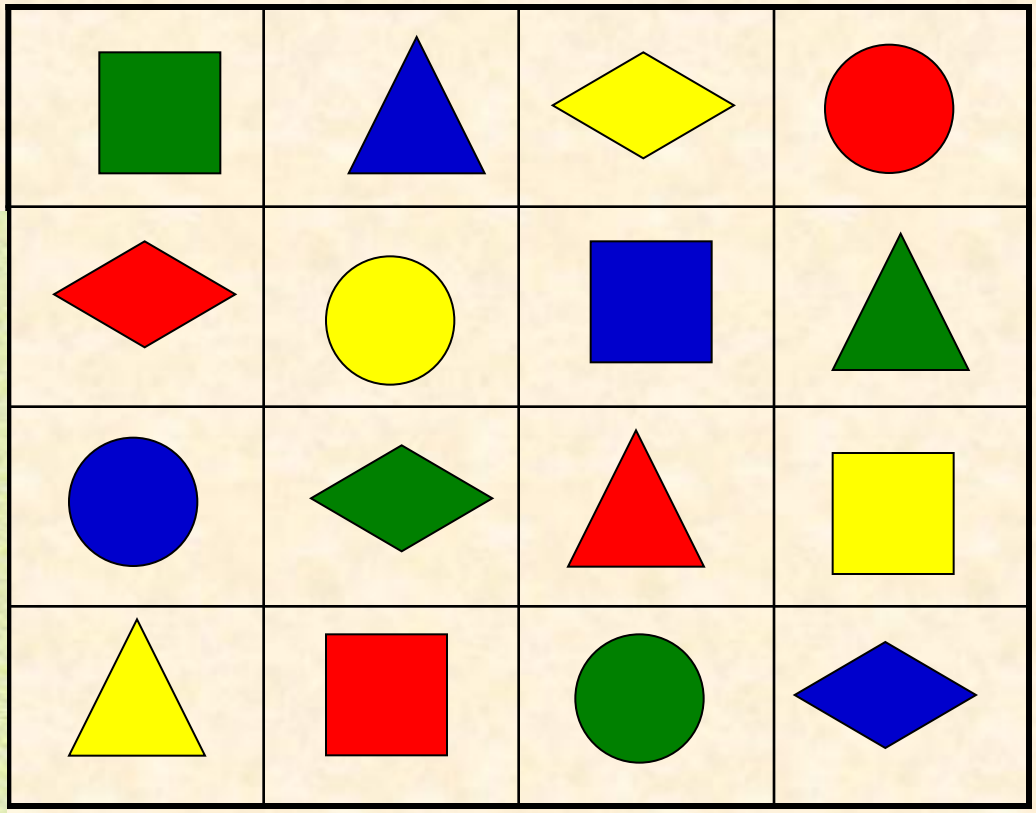

Нарисуй и раскрась фигуры в пустых клетках таблицы.

23

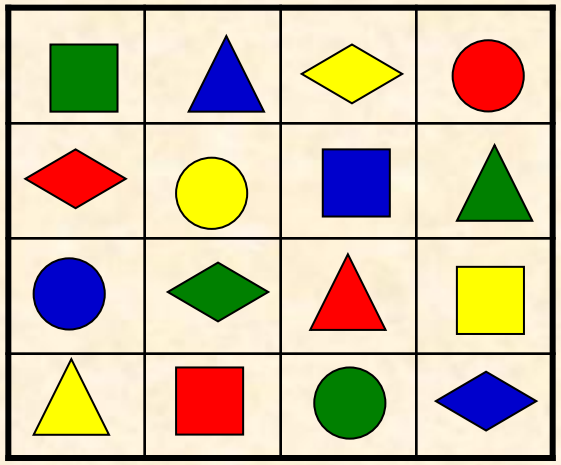

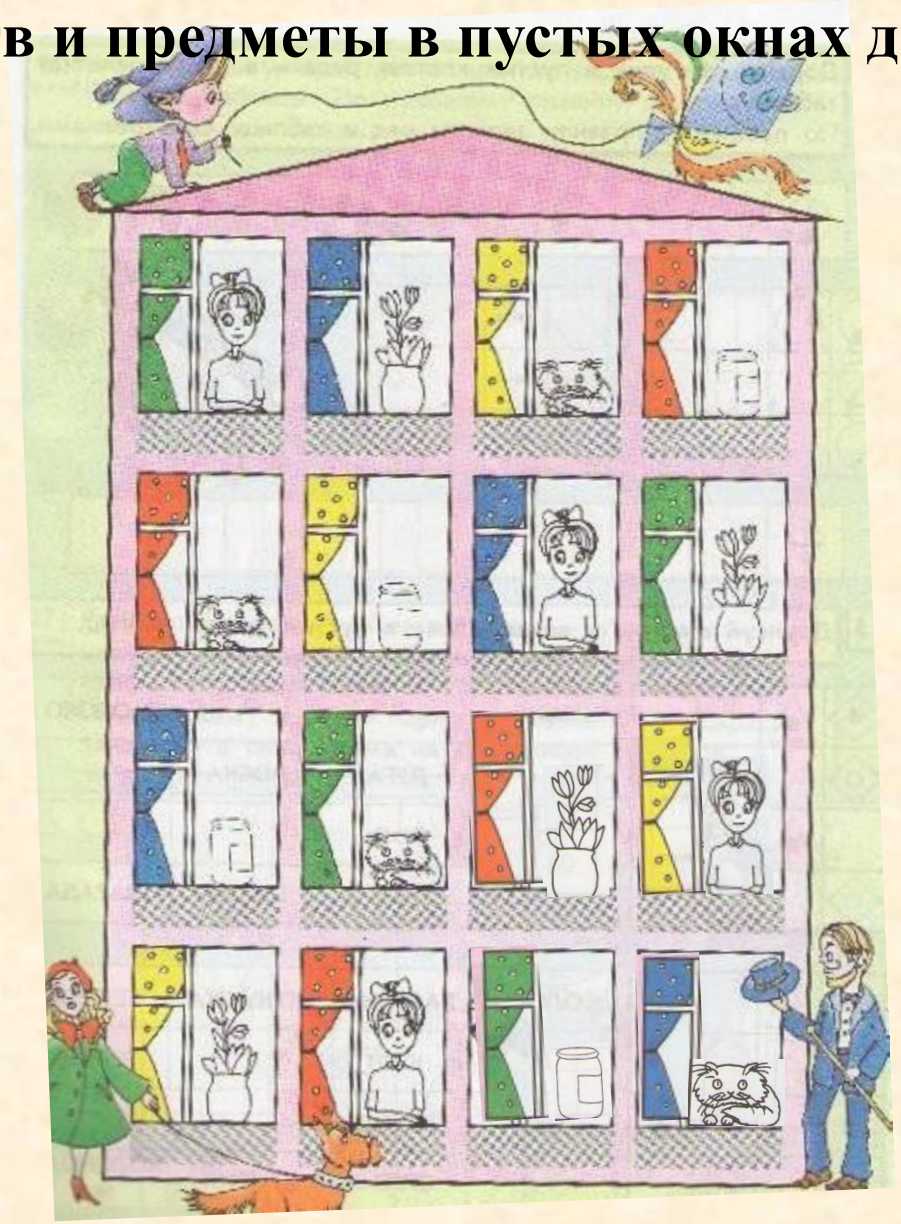

По правилу размещения фигур в клетках таблицы дорисуй существ и предметы в пустых окнах дома.

24

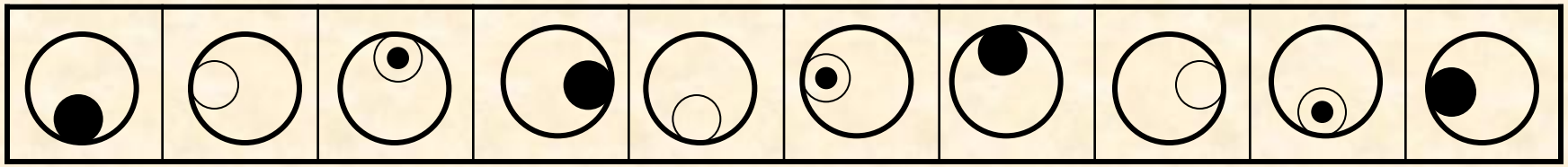

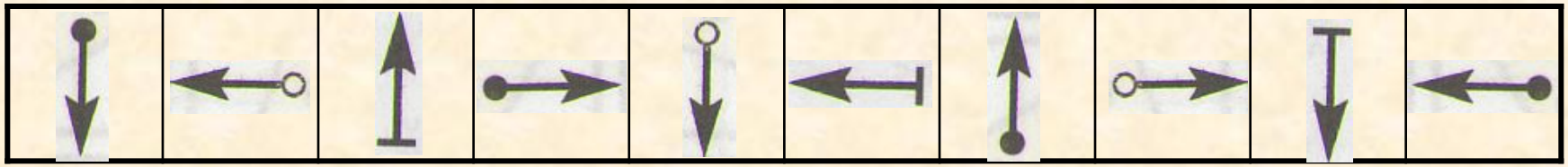

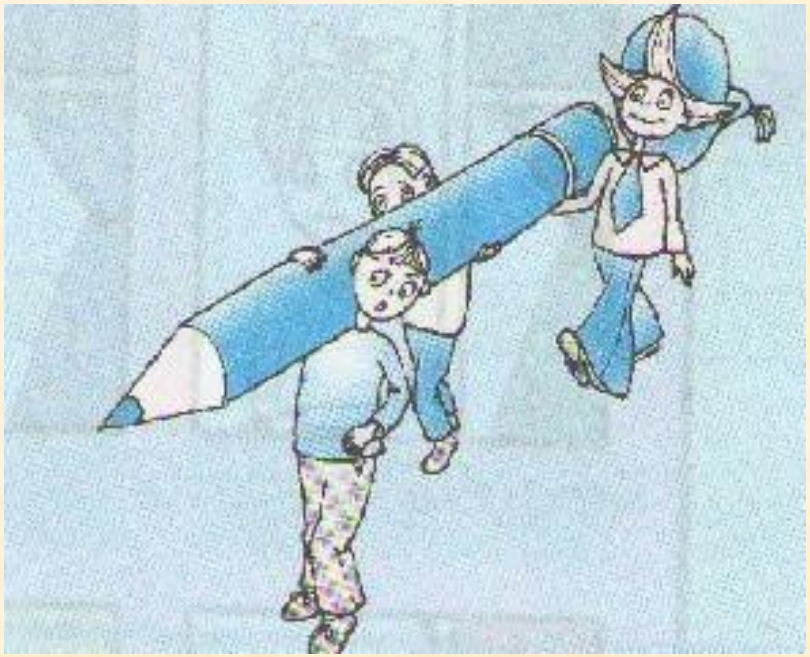

Дорисуй фигуры в пустых клетках ряда.
По похожему правилу заполни ряд со стрелками.

24

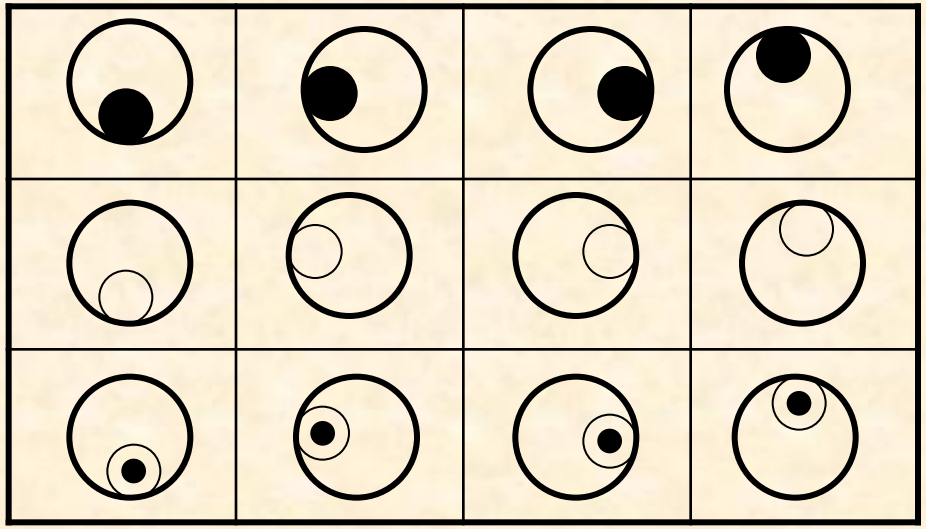

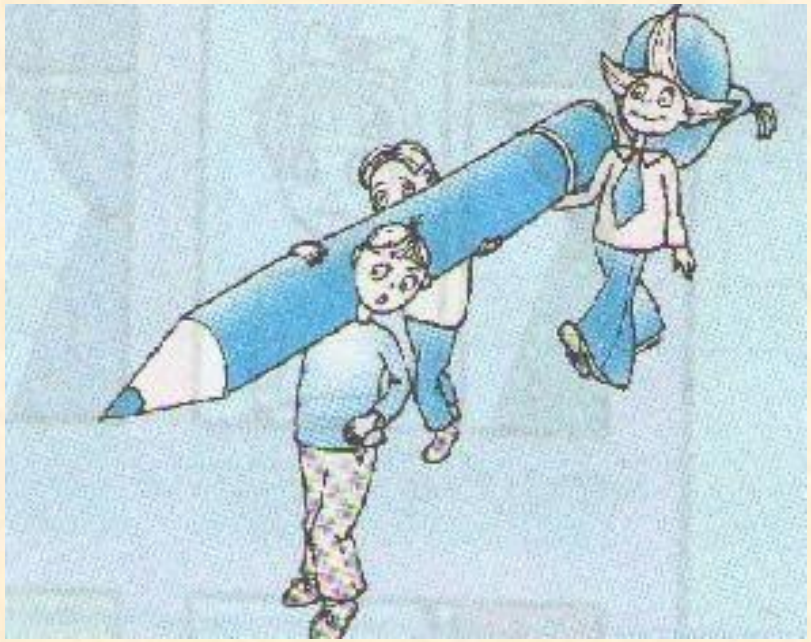

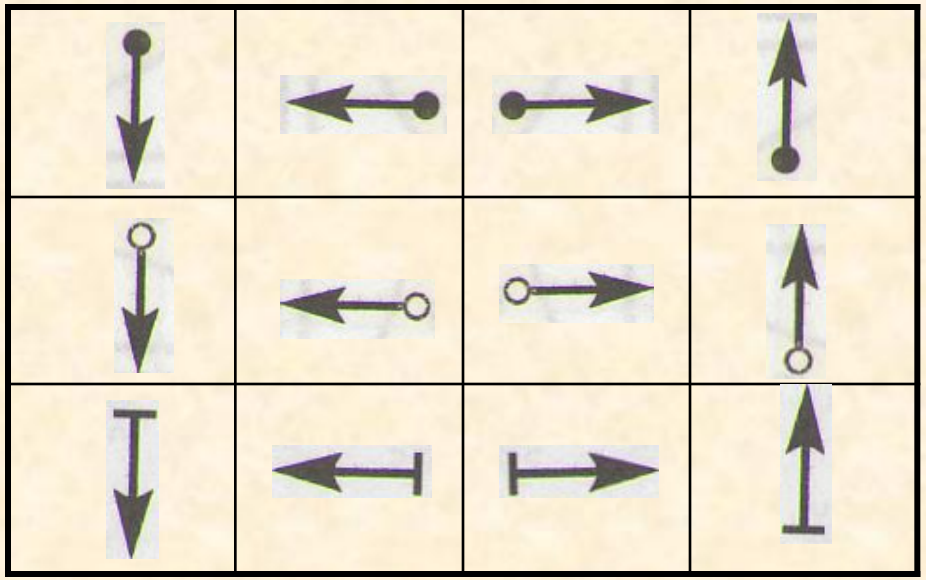

Дорисуй фигуры в пустых клетках таблицы.
По похожему правилу таблицу со стрелками.

25

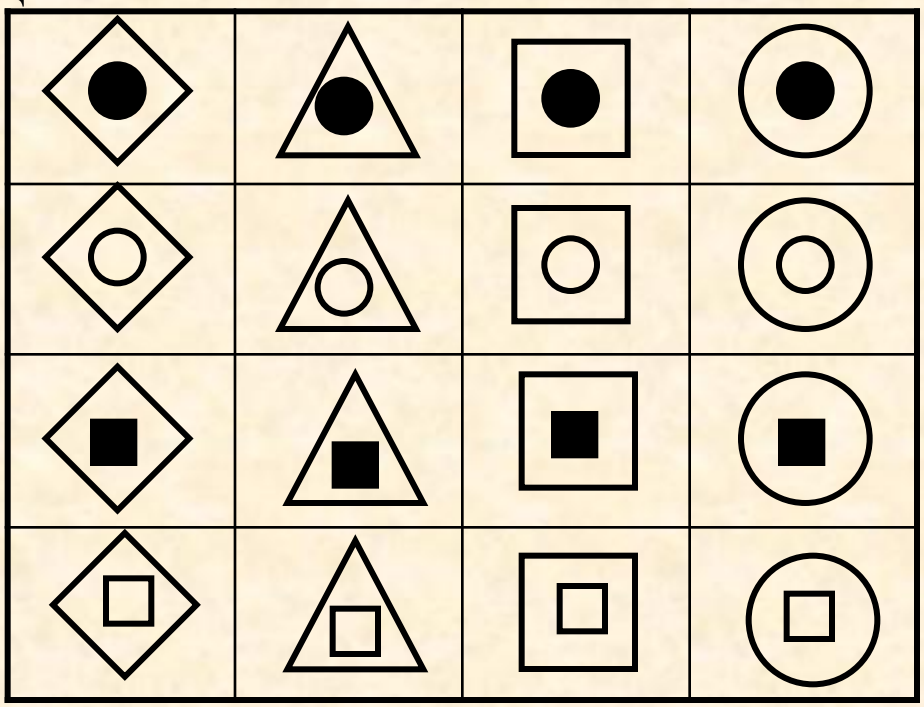

Дорисуй фигуры и впиши слова в пустые клетки таблиц.

МАК	***МОЗГ***	***МАСКА***	МОЛОКО
ДОМ	ДУГА	ДОСКА	***ДОРОГА***
СОК	СОЛЬ	***САХАР***	***СОБАКА***
ШУМ	***ШУБА***	ШУТКА	ШАРАДА

25

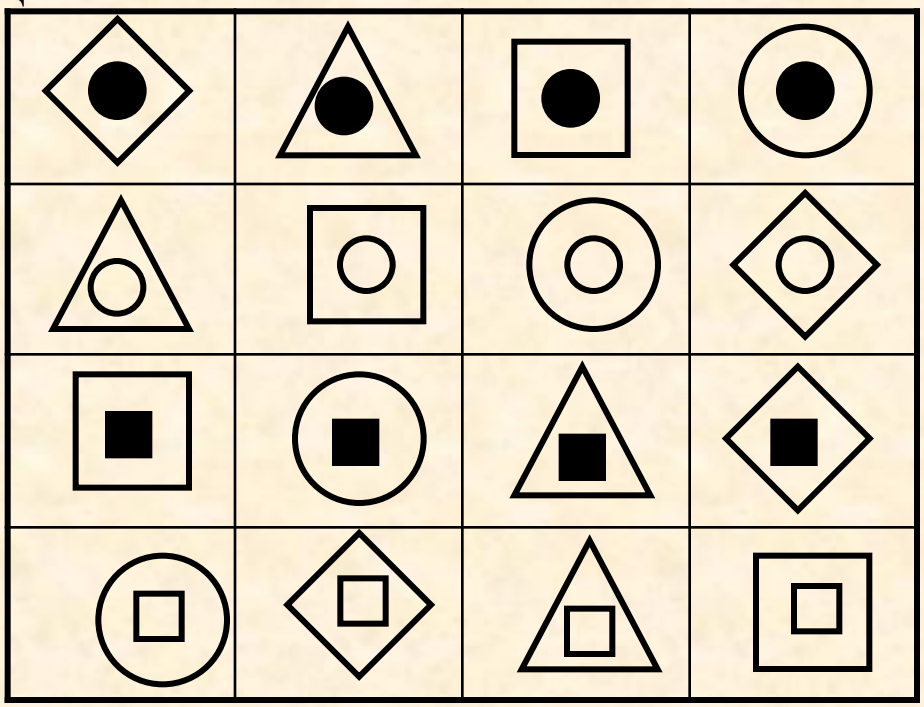

Дорисуй фигуры и впиши слова в пустые клетки таблиц.

СОЛОВЕЙ	ЛАСТОЧКА	КУКУШКА	ТЕТЕРЕВ
ЛЕОПАРД	КРОТ	***ТИГР***	СЛОН
КЛЁН	ТОПОЛЬ	***СОСНА***	ЛИПА
РОЗА	СИРЕНЬ	ЛИЛИЯ	КОЛОКОЛЬЧИК

27

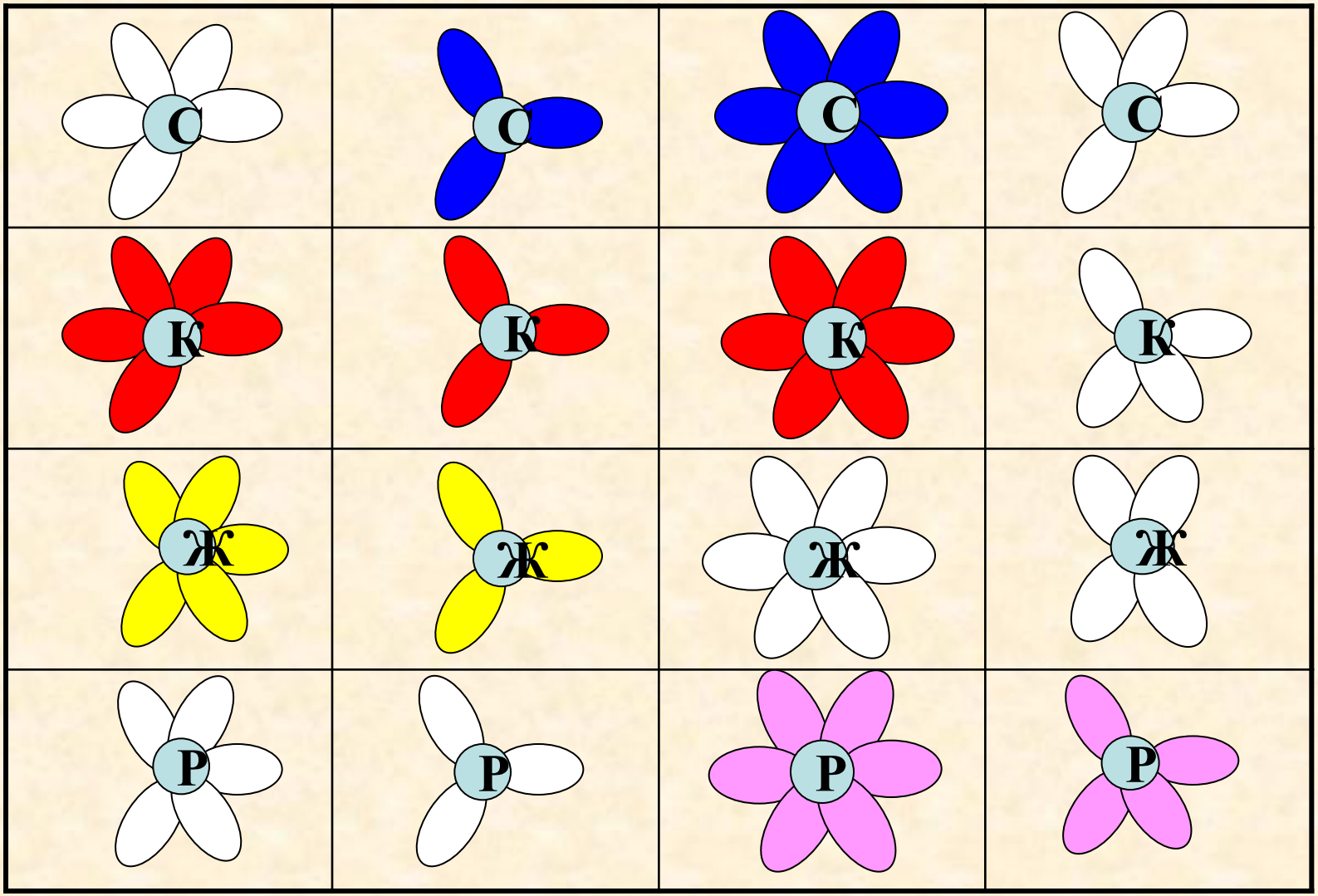

Раскрась лепестки цветов в таблице. Буквы обозначают цвета: С-синий, Р-розовый, Ж-жёлтый, К-красный. Нарисуй цветы в пустых клетках таблицы.

27

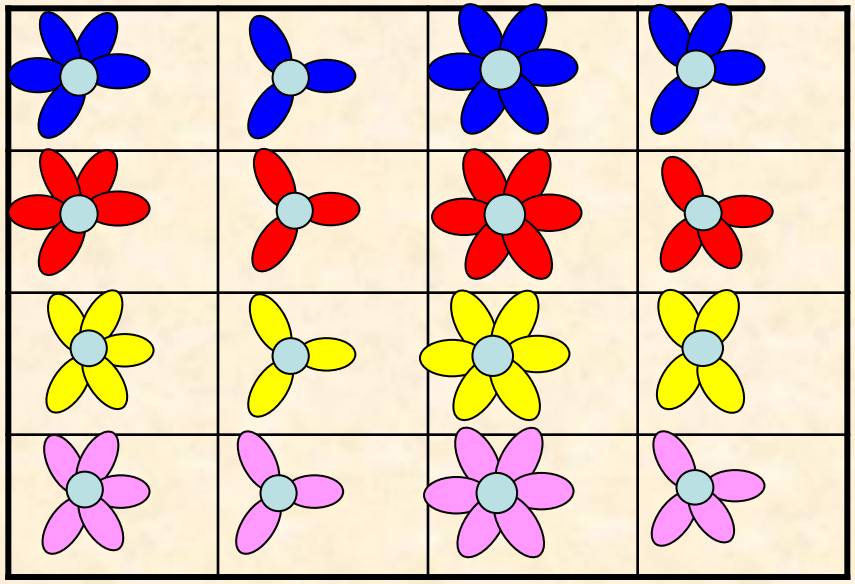

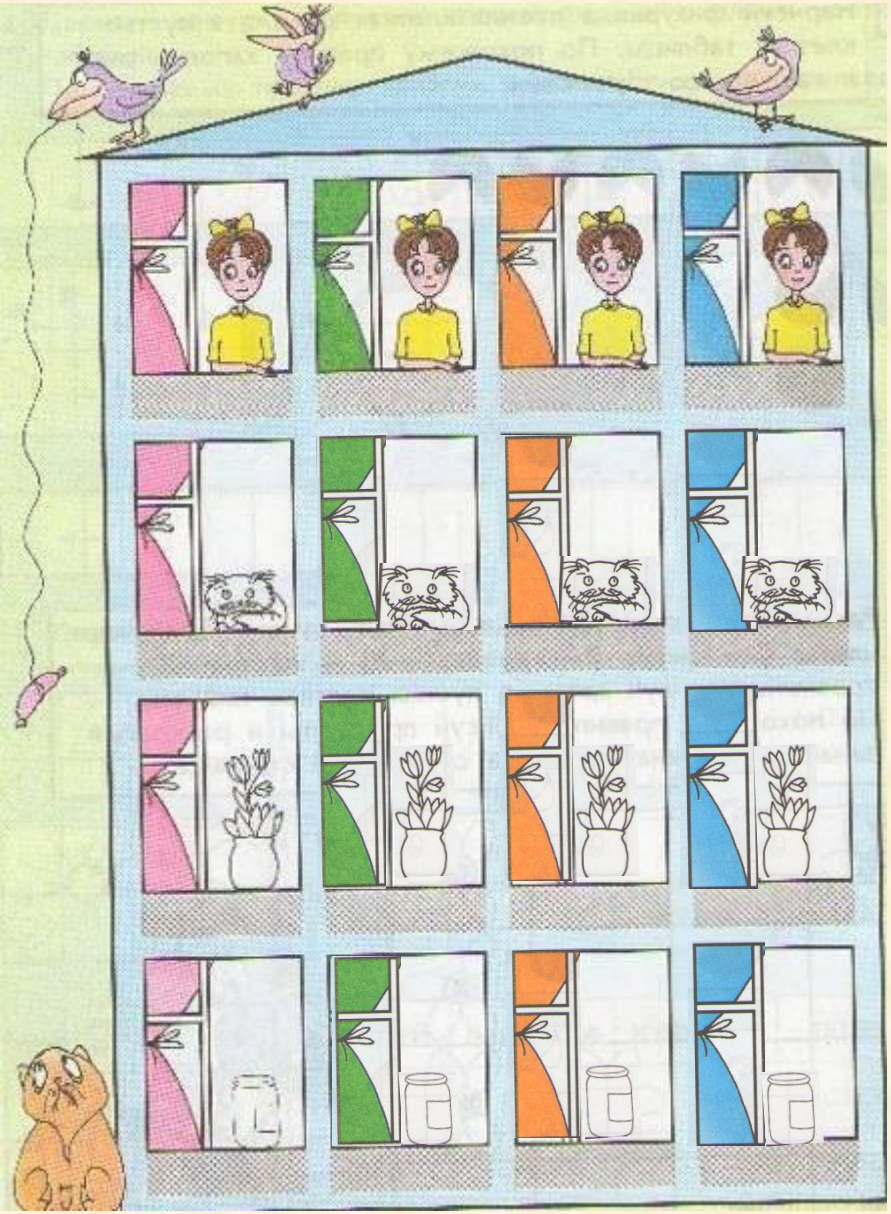

По похожему правилу нарисуй предметы и занавески в окнах дома.

Домашнее задание

№ 26, 28 (стр.43)

Источники:

1. Информатика в играх и задачах. 3 класс: Методические рекомендации для учителя. – авт.-сост. А. В.. Горячев, К. И. Горина. - М.: Баласс, 2009. – 128 с.
2. Информатика в играх и задачах. 3-й класс. Учебник в 2-х частях, часть 2 -56 с. М.:Баласс, 2010.

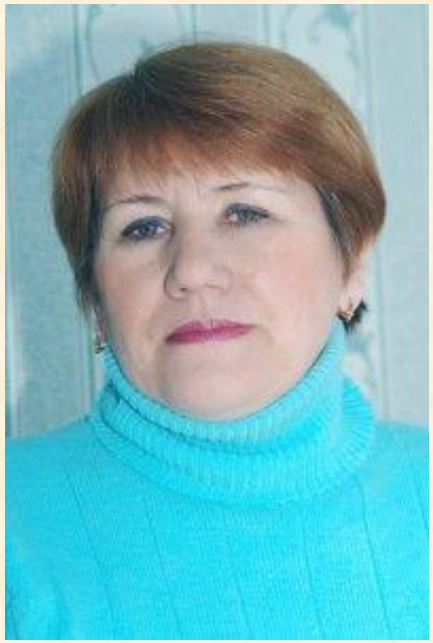

Презентацию подготовила

Поспелова Г.В.

Учитель информатики МОУ «СОШ № 20»

г. Новомосковск

Тульская область, 2011 г.

Желаю всем приятного просмотра!!!