Информатика

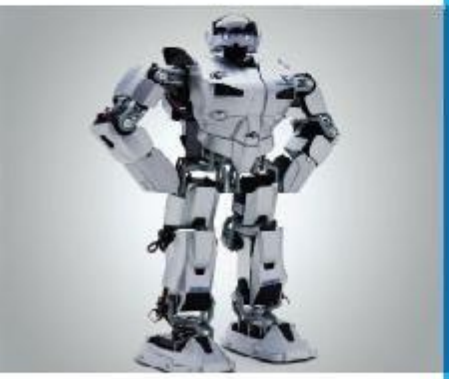

ФОРМЫ ЗАПИСИ АЛГОРИТМОВ

Фигуры (блоки) блок-схемы

6 класс

ИЗДАТЕЛЬСТВО БИНОМ

Ключевые слова

- Блок-схема
- Программа

Формы записи алгоритмов

Словесная

Графическая

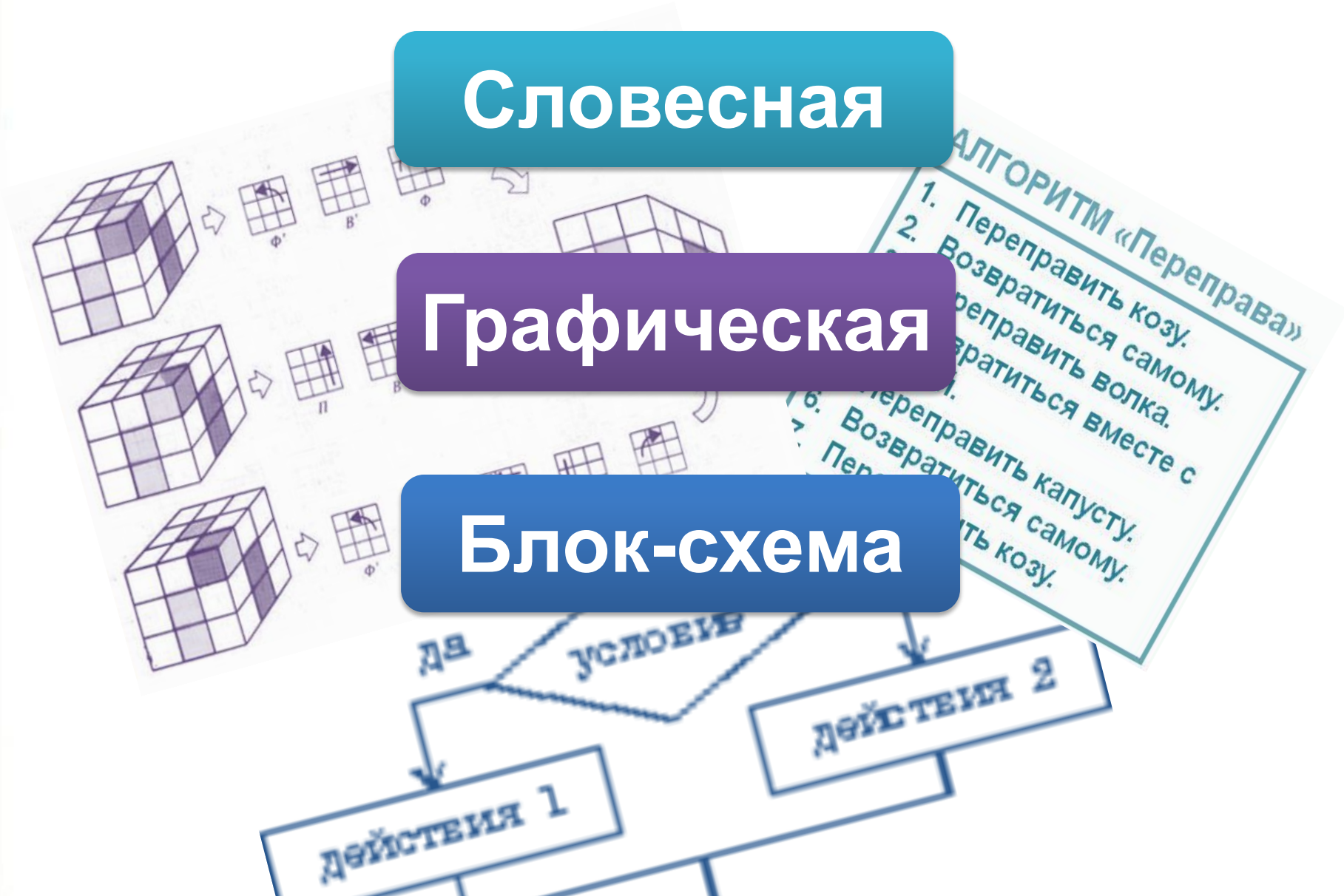

Блок-схема

Словесная форма

Словесная форма - последовательность шагов, которые выполняются исполнителем, записывается в форме нумерованного списка.

Пример:

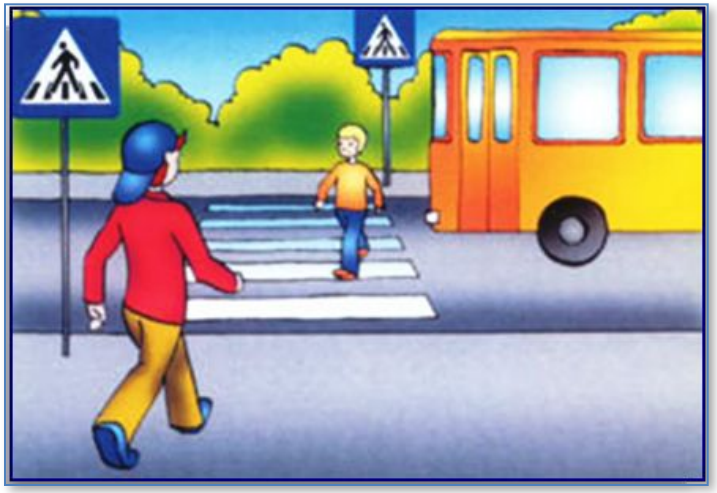

Переход улицы:

1. Остановись на тротуаре.
2. Посмотри налево.
3. Если транспорта нет, то иди до середины улицы и остановись, иначе выполняй п. 2.
4. Посмотри направо.
5. Если нет транспорта, то иди до противоположного тротуара, иначе выполняй п. 4.

Графическая запись алгоритма

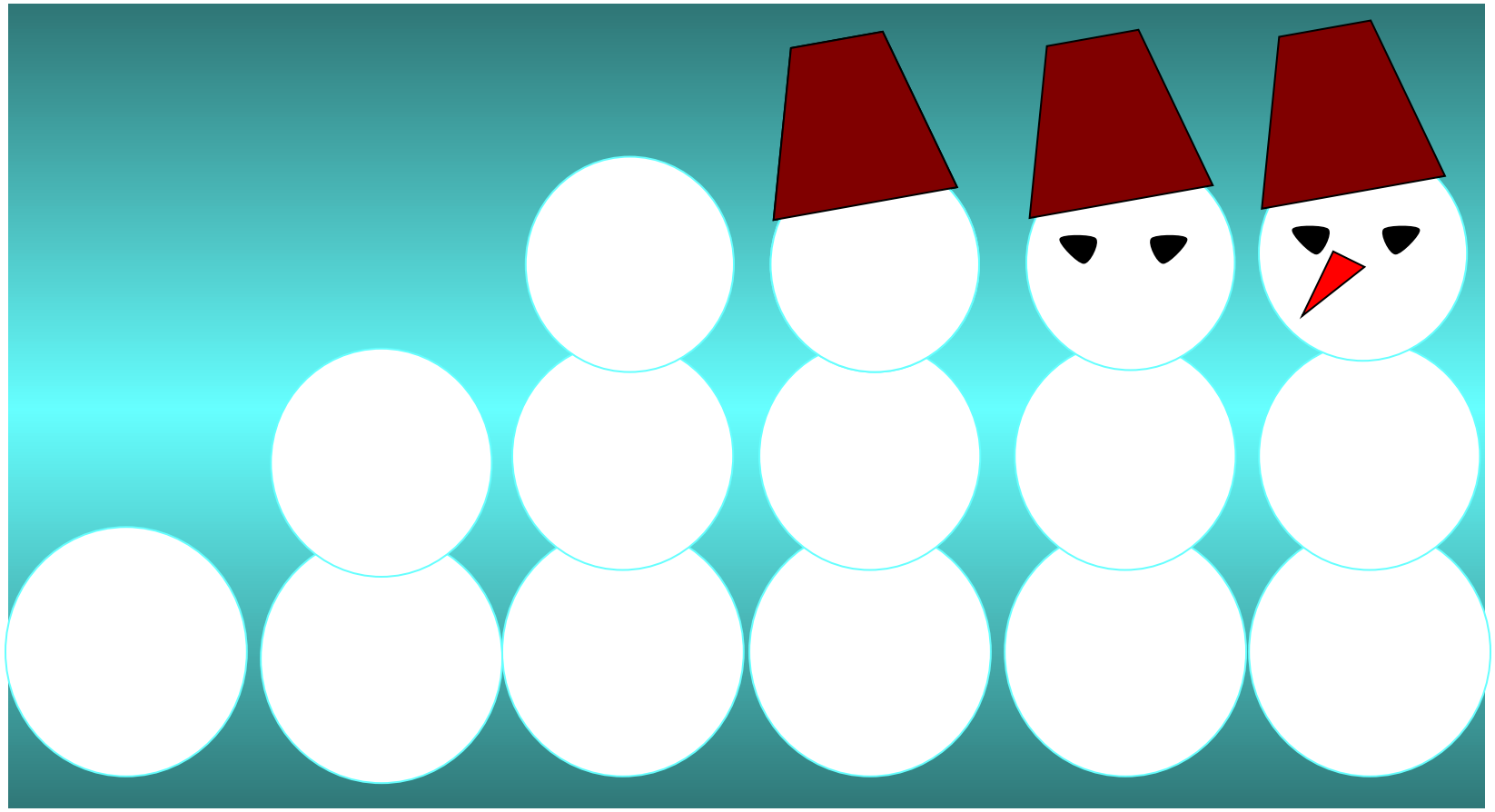

1 2 3 4 5 6

Блок-схема

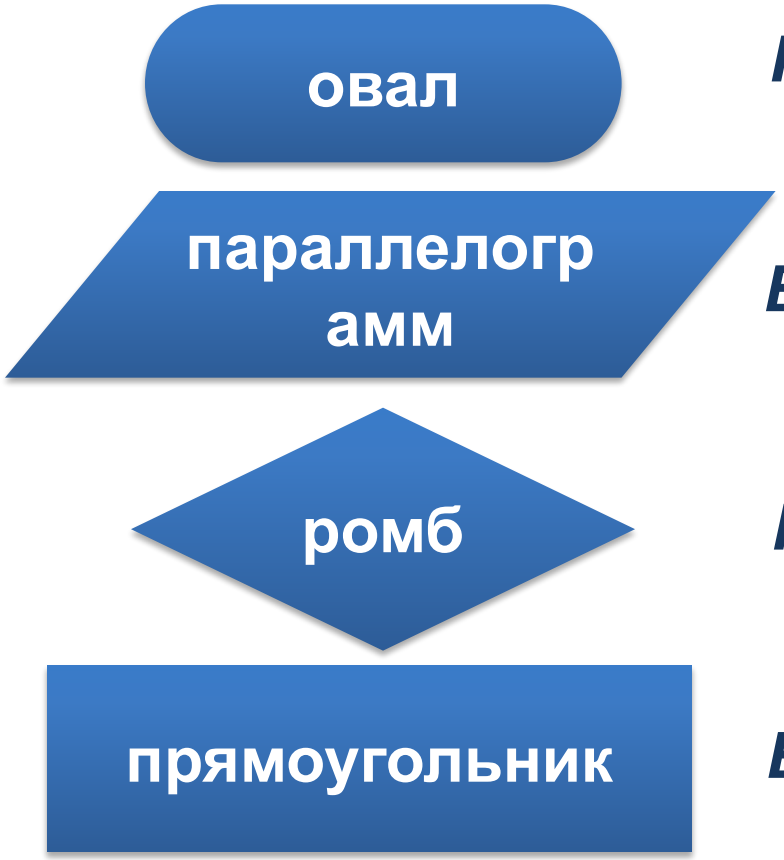

Для обозначения шагов алгоритма используются геометрические фигуры:

Начало или конец

Ввод или вывод

Принятие решения

Выполнение действия

Переход улицы

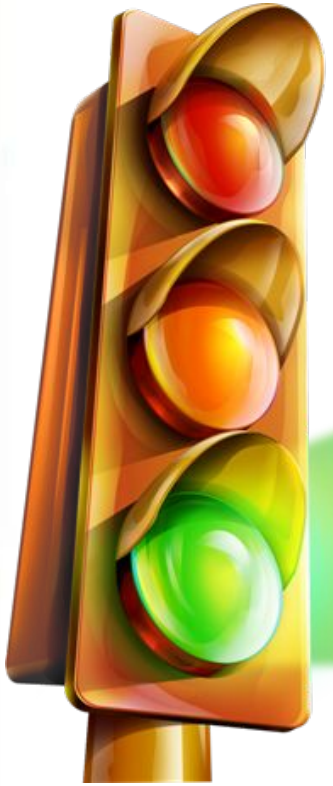

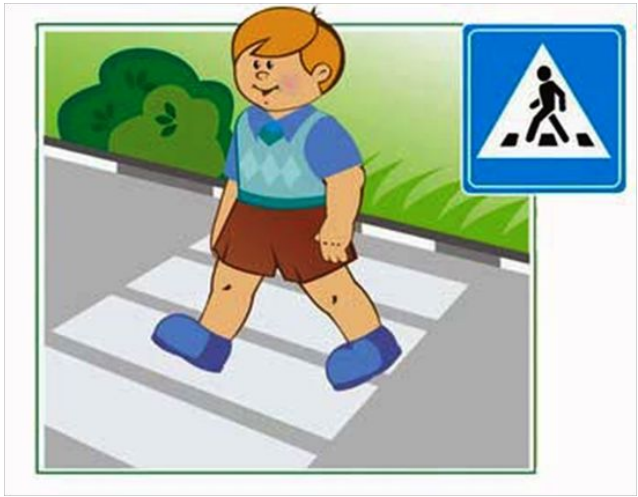

Начало

↓

Подойти к переходу

↓

Дождаться зелёного света

↓

Перейти улицу

↓

Конец

Программа

Алгоритм, записанный на языке, понятном исполнителю, называется ***программой.***

Алгоритм разрабатывается для решения некоторого класса задач. При этом:

1)выделяются объекты, устанавливаются их свойства, отношения между ними, возможные действия с объектами;

2)определяются исходные данные и результат;

3)определяется точная последовательность действий исполнителя для перехода от исходных данных к результату;

4)действия описываются командами, понятными исполнителю.

Самое главное

- Алгоритмы, исполнителем которых является человек, удобно записывать в словесной форме, в табличной форме, в виде блок-схем.
- Для обозначения шагов в блок-схеме используются фигуры (овал, параллелограмм, ромб, прямоугольник и другие).
- Алгоритм, записанный на языке, понятном исполнителю, называется программой.

Давайте обсудим

1. Перечислите известные вам формы записи алгоритма.
2. Какие геометрические фигуры используются в блок-схеме?
3. Каким образом в блок-схеме задаётся порядок выполнения отдельных действий?