5.

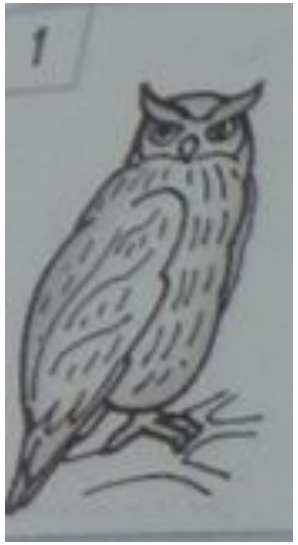

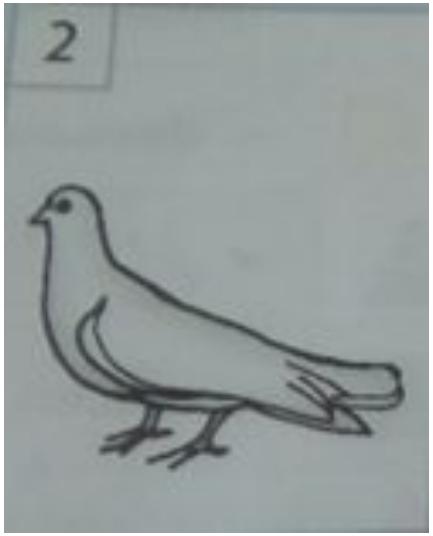

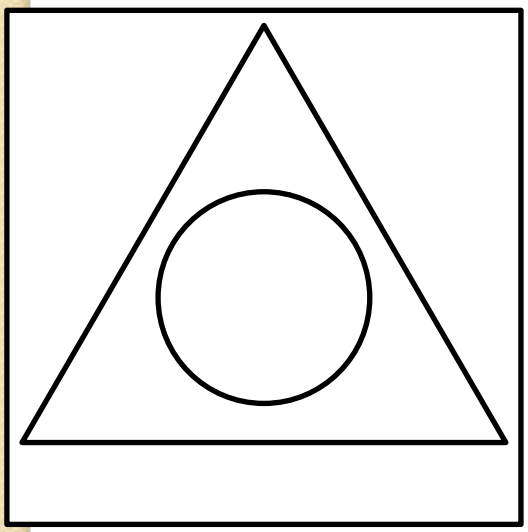

Дорисуй маленькие фигуры в таблице. Впиши в большие фигуры номера рисунков

Множества:	
	хищных птиц
	птиц
	ястребов

7. Закрась большие круги

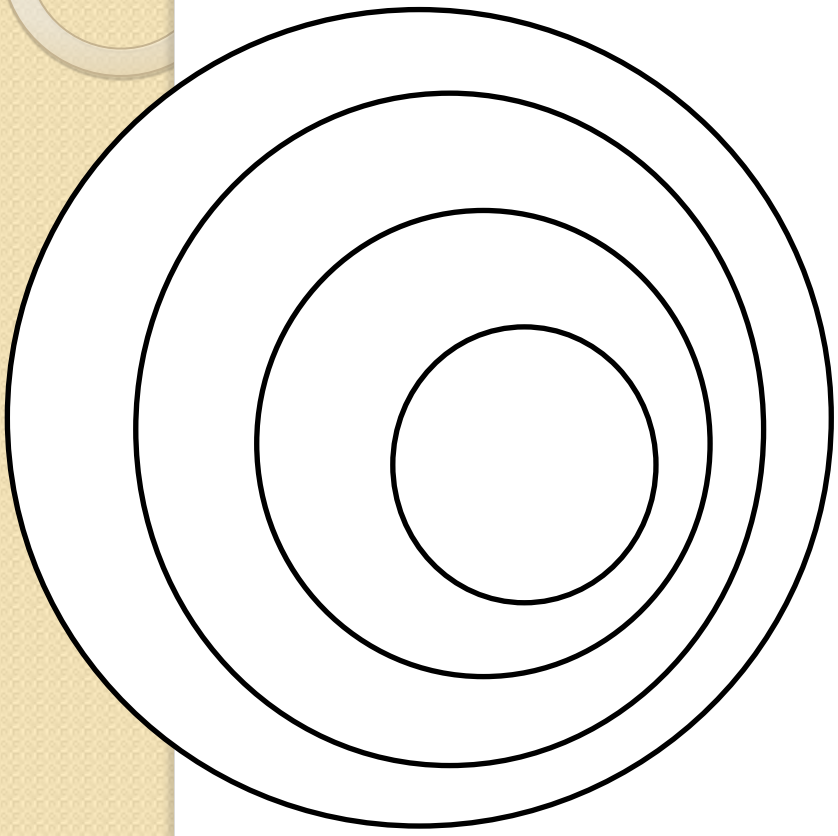

Множества:	
	рыб
	акул
	животных
	тигровых акул

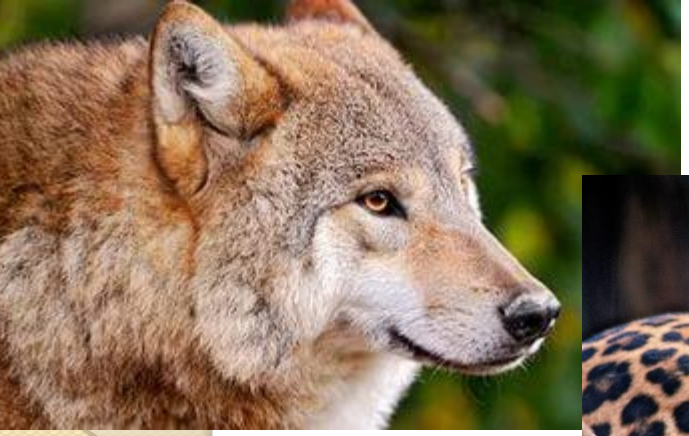

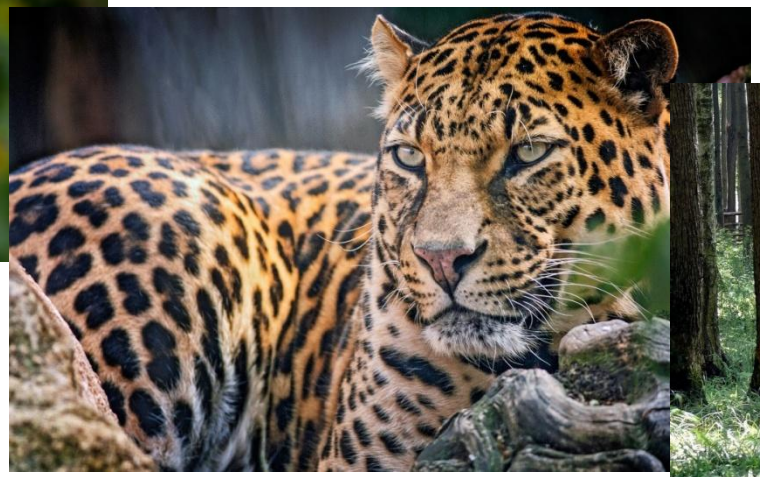

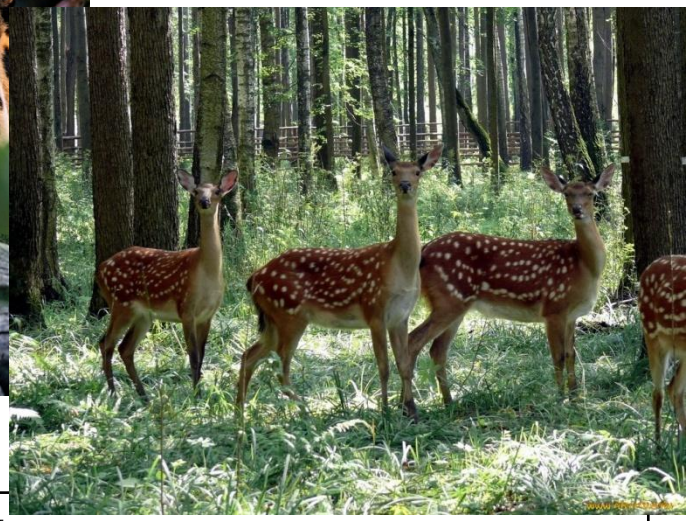

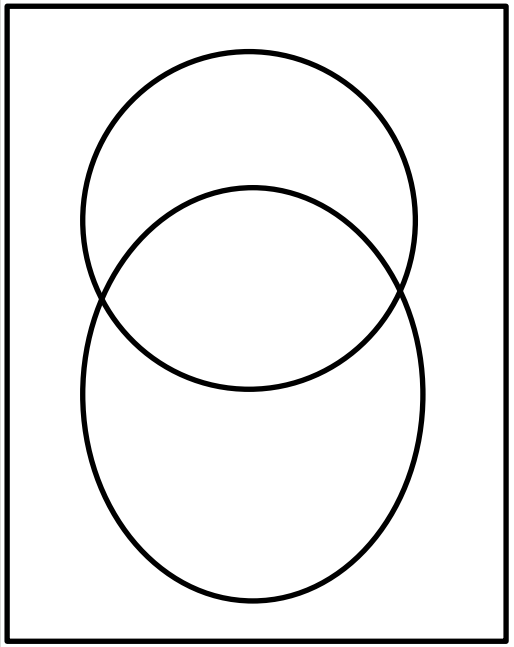

Множества:	
	– животных
	– пятнистых животных
	– хищных животных
	– хищных пятнистых животных

Тема: Пересечение множеств

)

Цель: научиться находить область множеств, которые являются пересечением двух других множеств

9.

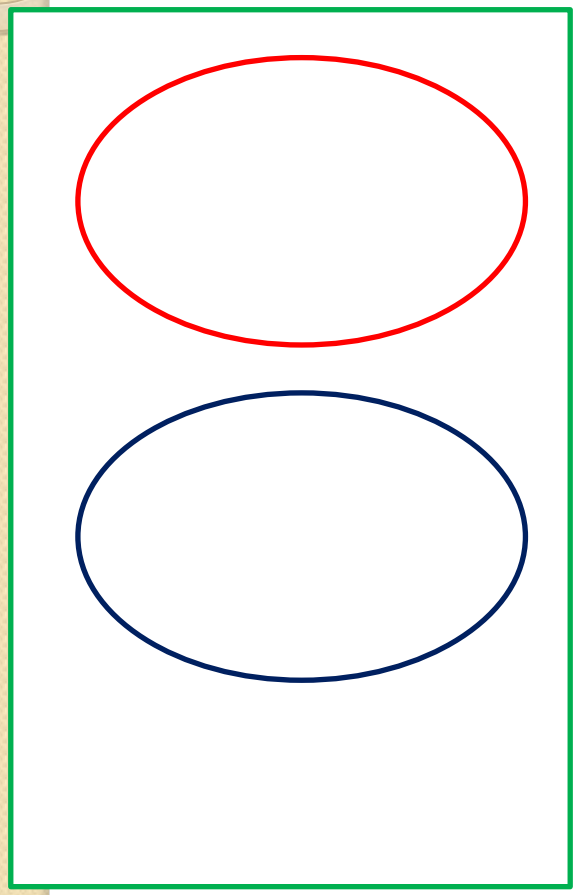

Впиши в фигуры названия предметов на рисунке. Сколько предметов в каждом множестве? (Впиши ответы в рамки в клетках таблицы.) Закрась часть прямоугольника в последней строке таблицы.

Множества:		
	– названий предметов на рисунке	
	– названий на букву «К»	
	– названий на букву «М»	
	– названий не на букву «К»	
	– названий не на букву «М»	

10.

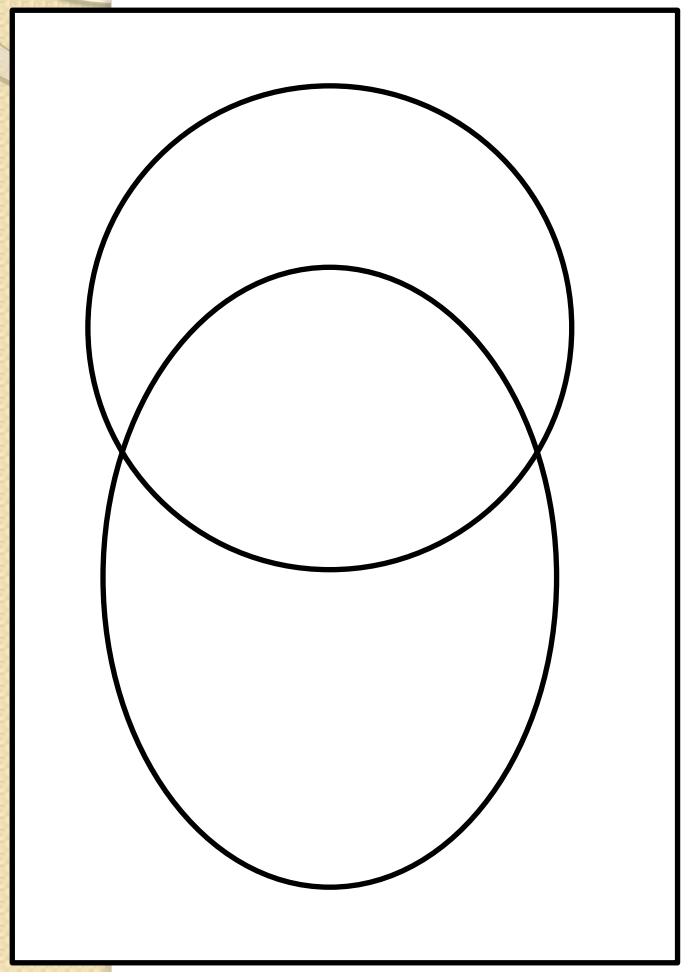

Впиши в фигуры названия животных на рисунках. Впиши в таблицу пропущенные названия множеств. Сколько животных в каждом множестве? (Впиши ответы в рамках в клетках таблицы.)

	Множества:	
	– животных на рисунках	
	– птиц	
	– животных, которые умеют летать	
	– птиц , которые умеют летать	
	– **НЕ**	

11.

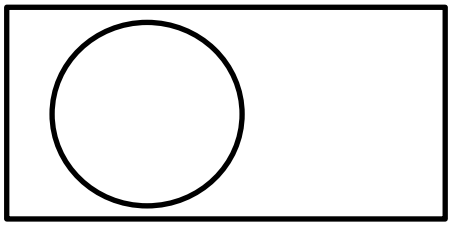

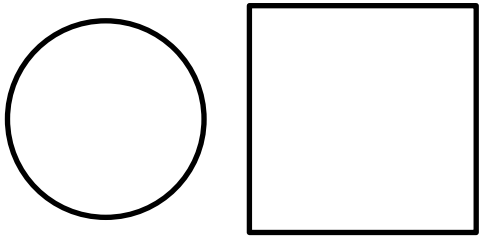

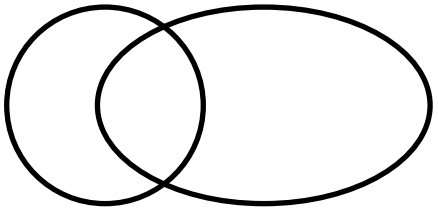

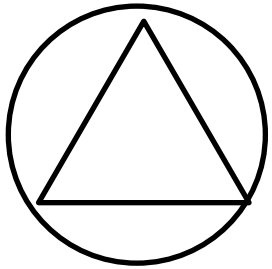

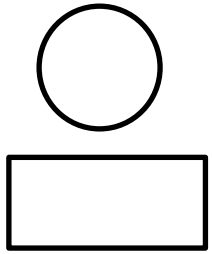

Придумай и впиши пропущенные названия множеств.

– множество жилых домов

– множество

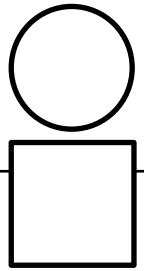

– множество жилых домов

– множество

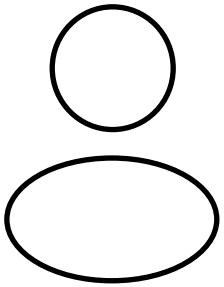

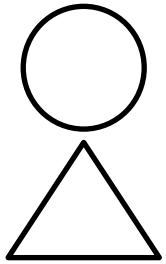

– множество жилых домов

– множество

11

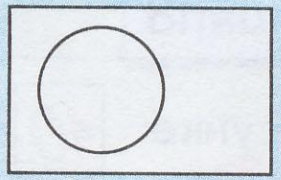

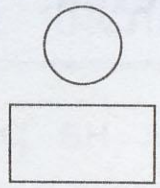

Придумай и впиши пропущенные названия множеств.

– множество жилых домов

– множество _____

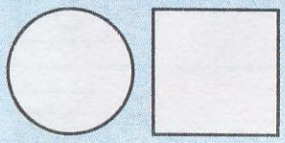

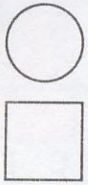

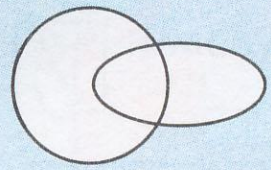

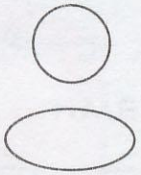

– множество жилых домов

– множество _____

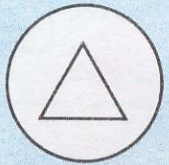

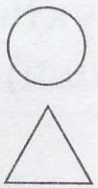

– множество жилых домов

– множество _____

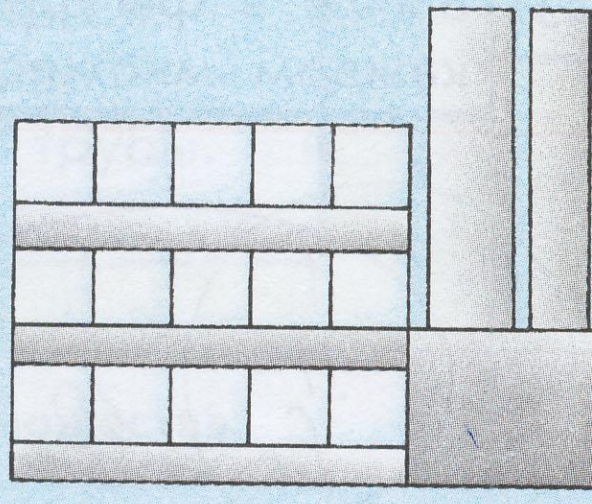

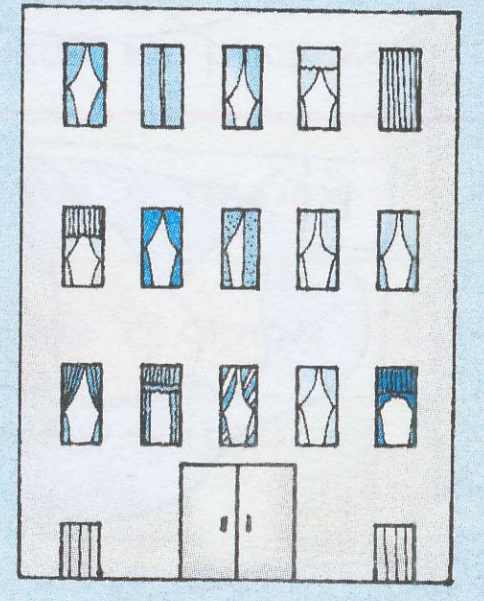

– множество жилых домов

– множество _____

Домашнее задание

- стр. 7 №12