Начальные сведения из теории вероятностей

9 класс

Вероятность случайного события

- Всякий результат, полученный в процессе наблюдения или эксперимента, будем называть ***событием***
- Событие, которое может произойти, а может и не произойти, называется ***случайным*** событием

- Закономерности случайных событий изучает специальный раздел математики, который называется - ***теорией вероятностей***

- ***Относительной*** частотой случайного события в серии испытаний называется отношение числа испытаний, в которых это событие наступило, к числу всех испытаний

Испытания с бросанием монеты

Число бросков	Относительная частота выпадения орла
4040	0,5070
4092	0,5005
10000	0,4979
20480	0,5068
24000	0,5005
80640	0,4923

Определите относительную частоту выпадения орла

Задача 1

	A	B
1	**Формула 1**	
2	Заполнить вниз до 500-й строки	
3		
…		
501	**Формула 2**	Число выпадений орла
502	**Формула 3**	Число бросков
503	**Формула 4**	Относительная частота

- Результаты наблюдений и опытов показывают, что при большом числе испытаний, проводимых в одних и тех же условиях, относительная частота принимает достаточно устойчивое значение и принимается за ***вероятность*** случайного события

- Такое определения называют *статистическим* определением вероятности

Найдите статистическую вероятность для каждого значения выпадения очков 1,2,3,4,5 и 6

Задача 2

	A	B	C	D
1	**Формула 1**			**Формула 2**
2	Заполнить вниз до 500-й строки включительно			Заполнить вниз до 6-й строки
3				
4				
5				
6				
500				

- ***Вероятностью*** события называется отношение числа благоприятных для него исходов испытания к числу всех равновозможных исходов

Проверьте, что вероятность выпадения оба раза решки равна 0,25

Задача 3

	A	B	C	D	E	F
1	**Формула 1**	**Формула 2**	**Формула 3**	0		**Формула 4**
2	Заполнить вниз	Заполнить вниз	Заполнить вниз	1		Заполнить вниз
3				2		
4						
5						
…						
50						

- Событие, которое происходит всегда, сколько бы раз ни повторялось испытание, называется - ***достоверным*** событием.
- Вероятность достоверного события ***равна 1***