Отношения «больше» и «меньше»

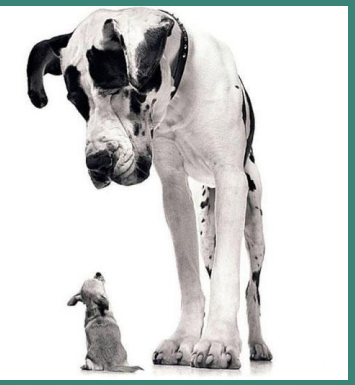

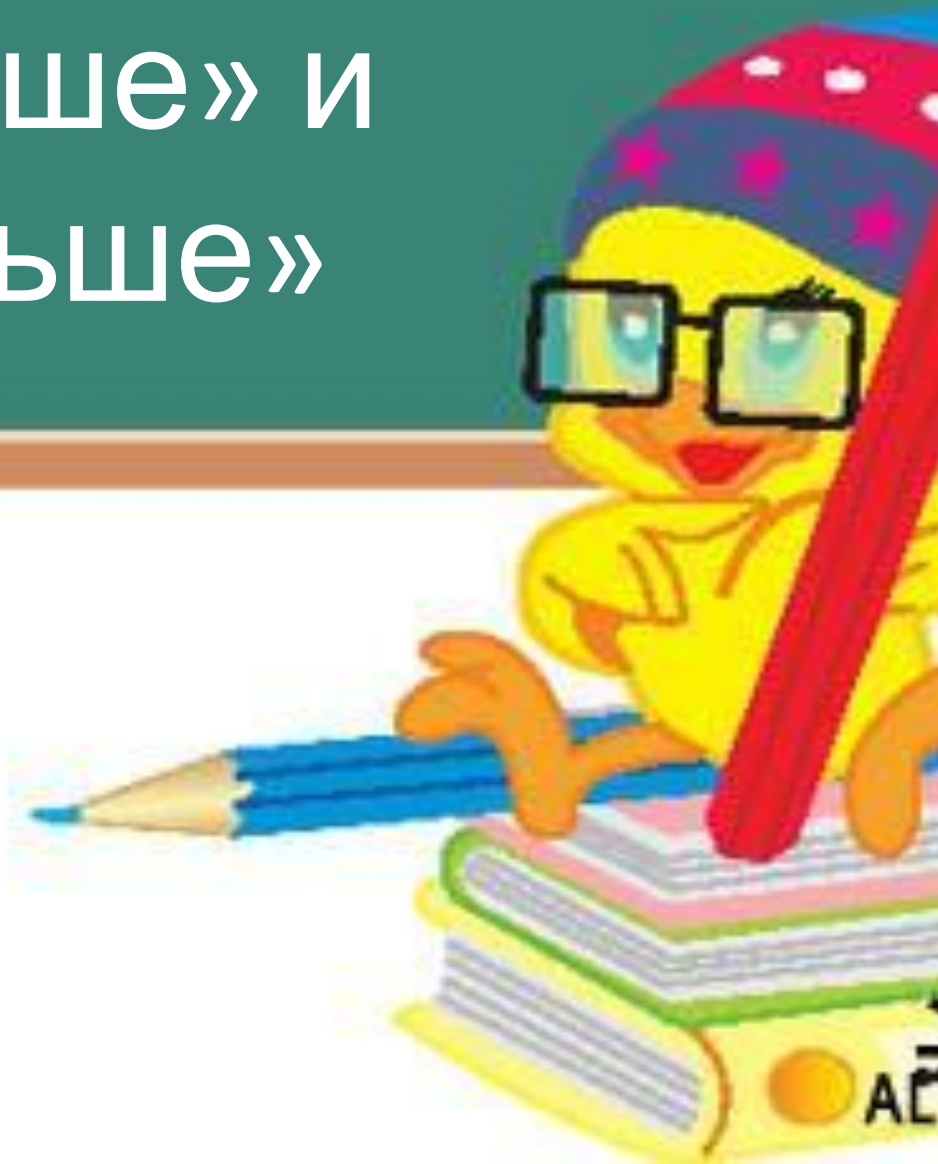

Королёва Ирина Николаевна
учитель начальных классов
МКОУ СОШ №2
г.Нефтекумск

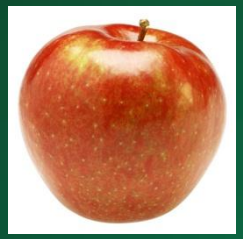
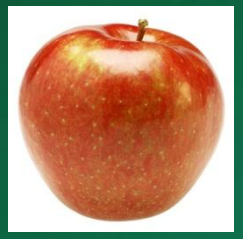

2 > 1

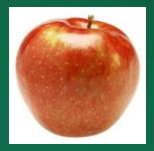

больше

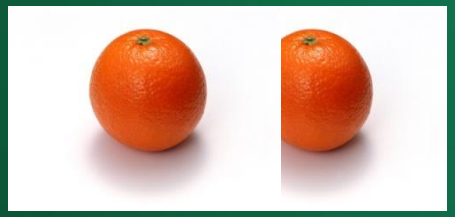

2 < 3

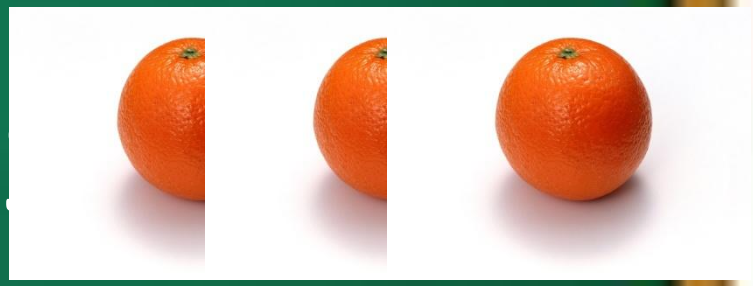

меньше

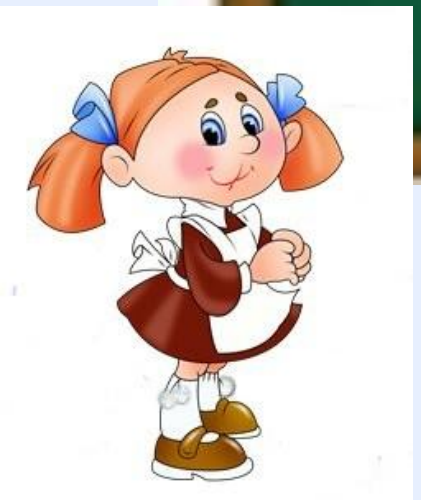

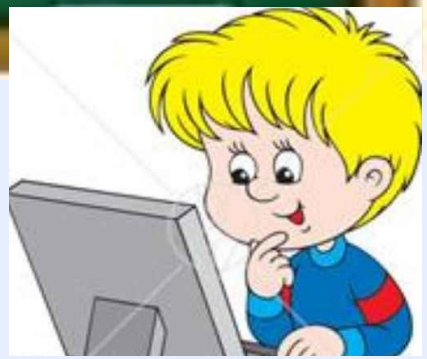

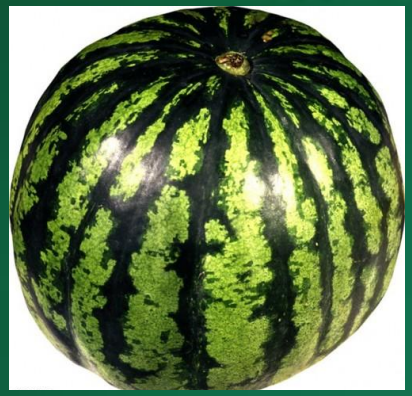

>

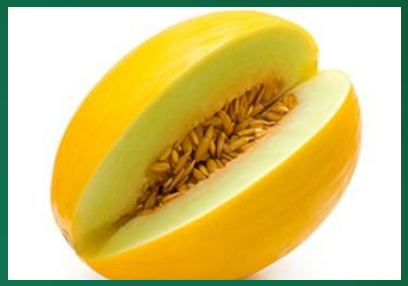

3 < 5

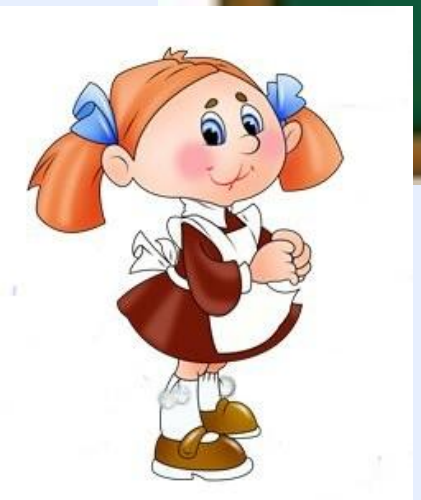

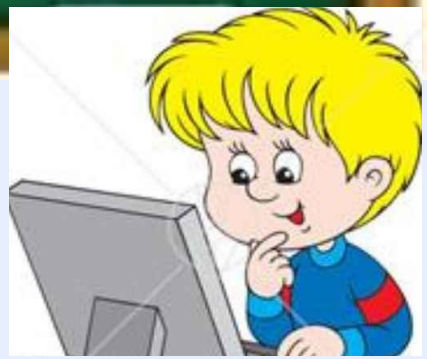

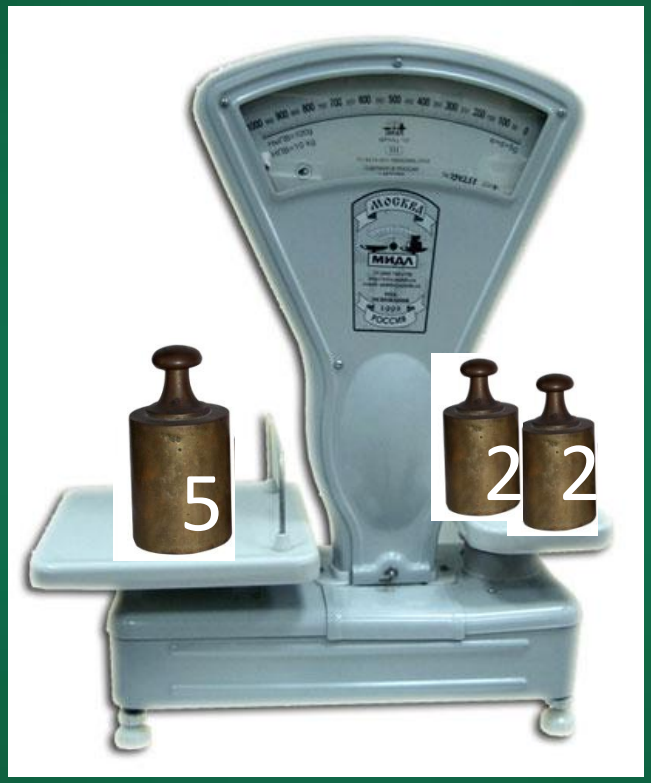
МОСКВА
МИДЛ
РОССИЯ
5
2
2

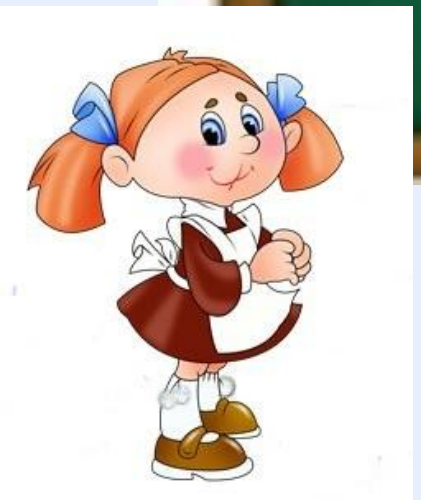

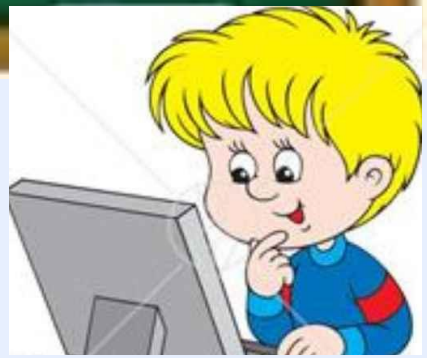

9

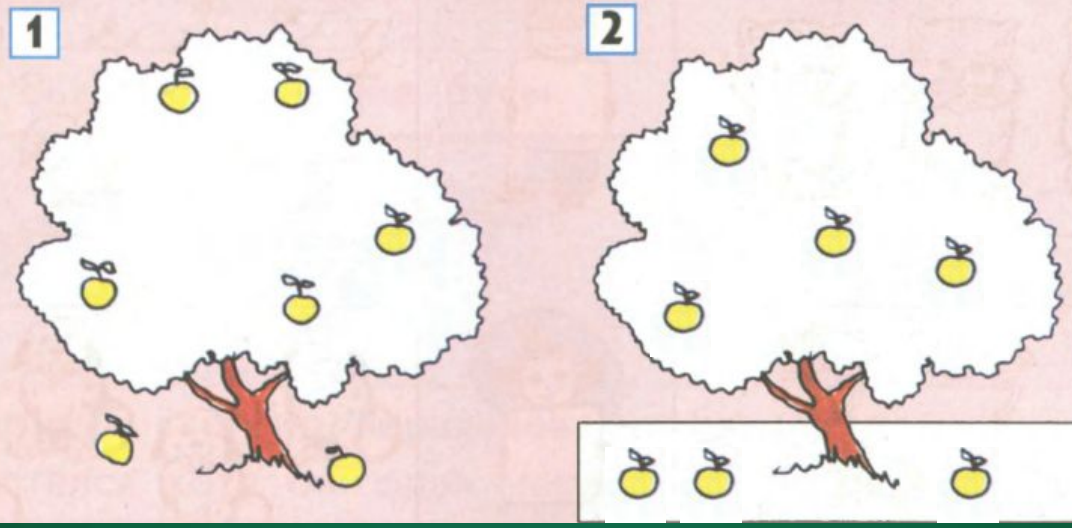

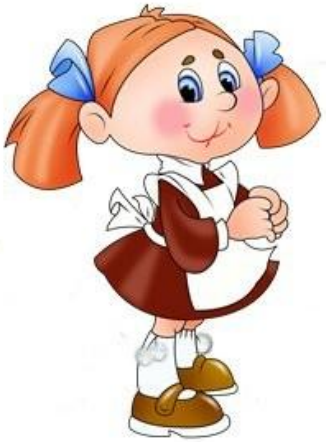

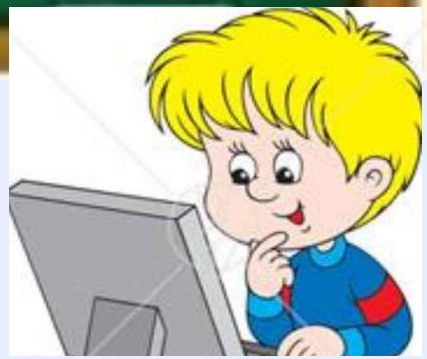

На второй яблоне нарисуй меньше яблок, чем на первой яблоне. Под второй яблоней нарисуй больше яблок, чем под первой яблоней.

10

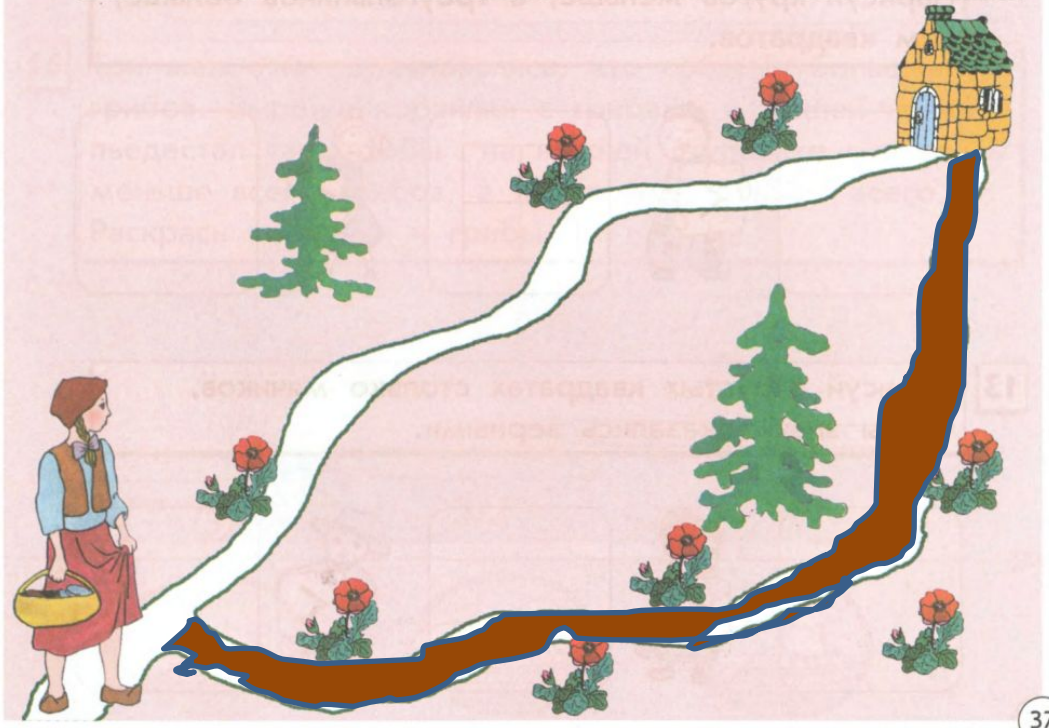

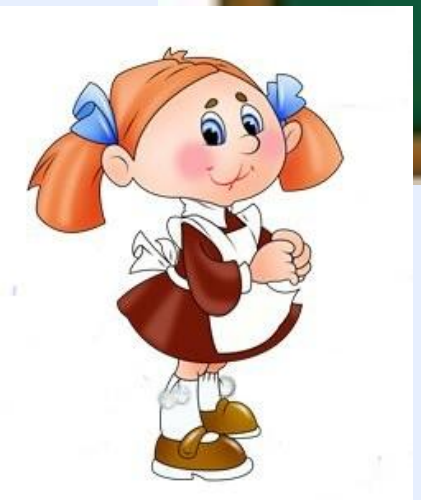

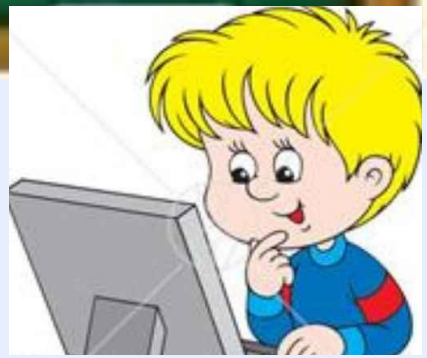

По какой тропинке нужно пойти Красной Шапочке, чтобы собрать больше цветов? Раскрась эту тропинку коричневым цветом.

11

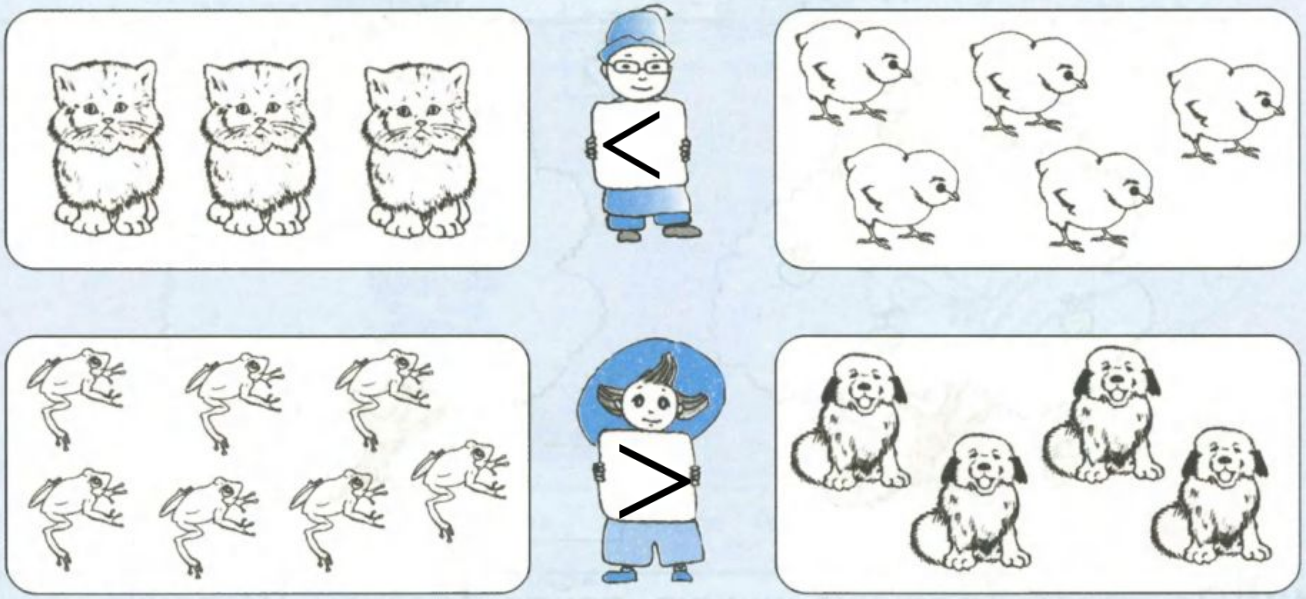

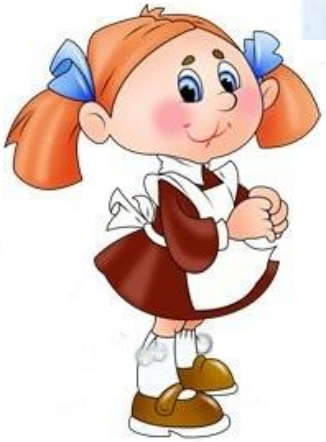

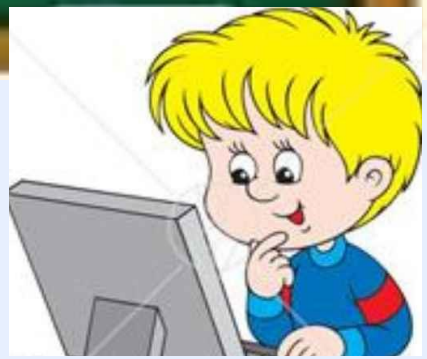

Расставь знаки > или < между рисунками.
Раскрась рисунки.

12

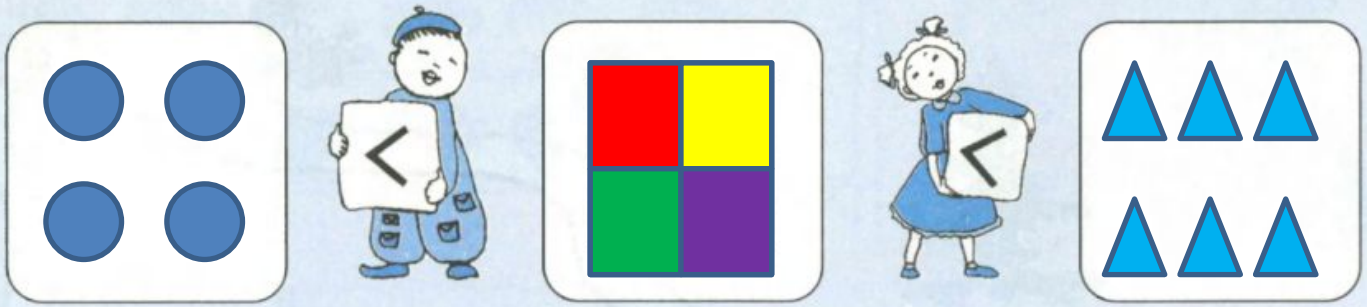

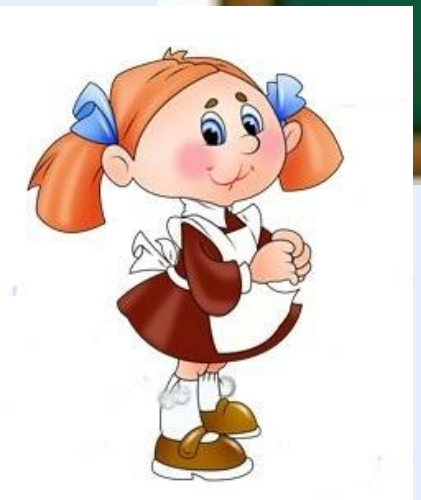

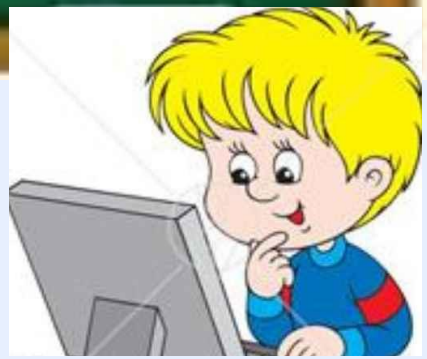

Сосчитай, сколько квадратов на среднем рисунке. Нарисуй кругов меньше, а треугольников больше, чем квадратов.

* **13**

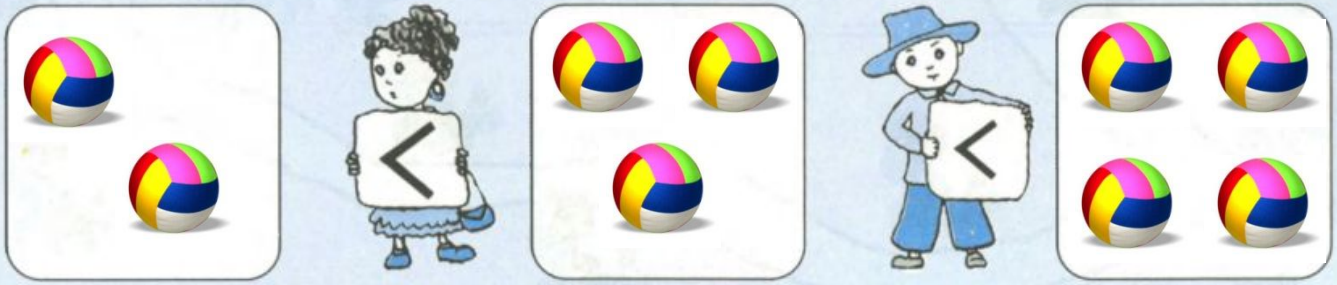

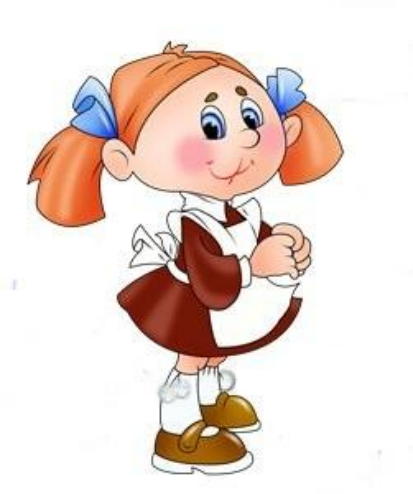

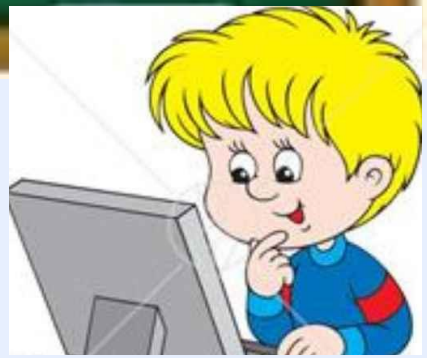

Нарисуй в пустых квадратах столько мячиков, чтобы знаки оказались верными.

ФИЗМИНУТКА

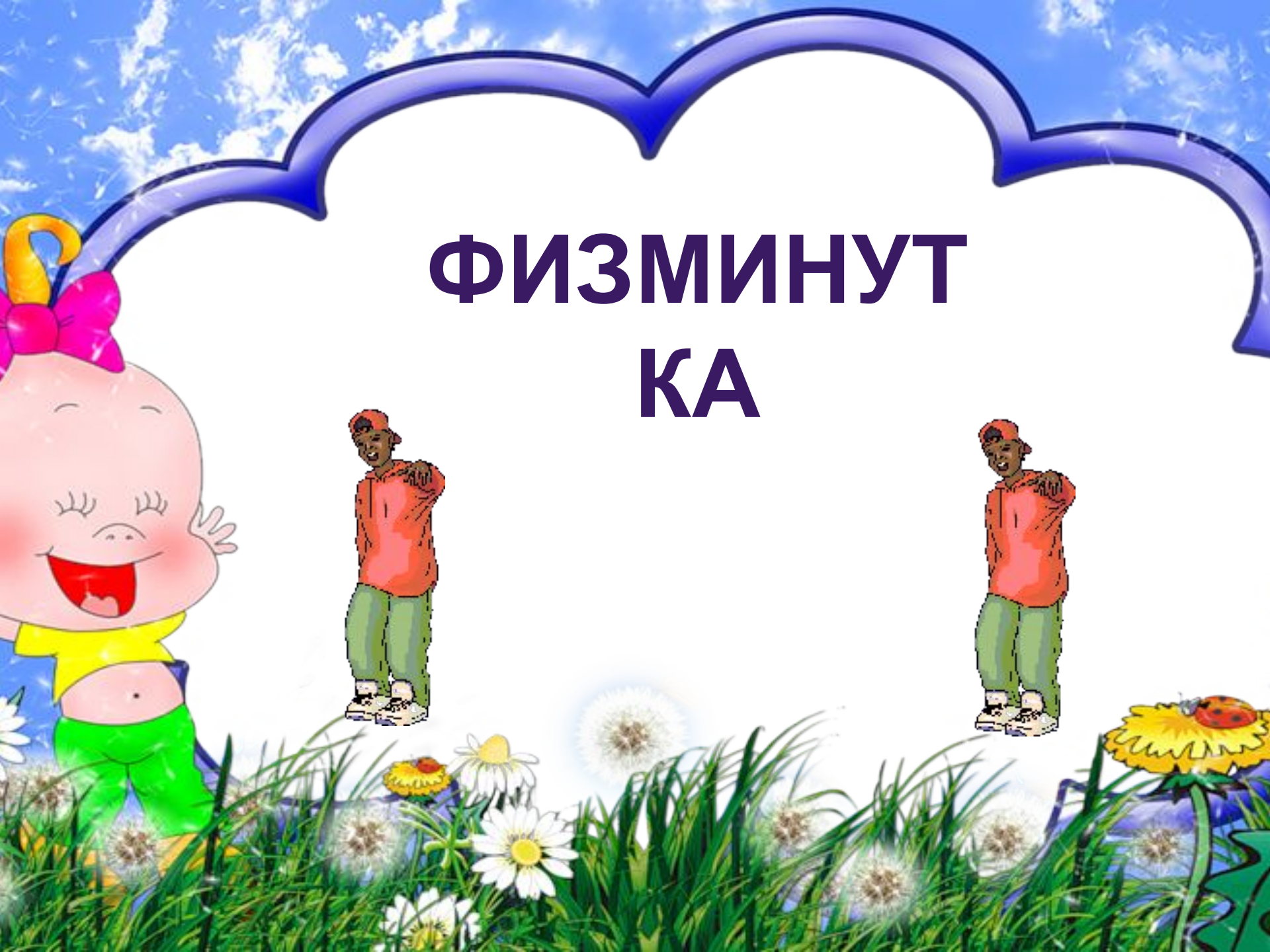

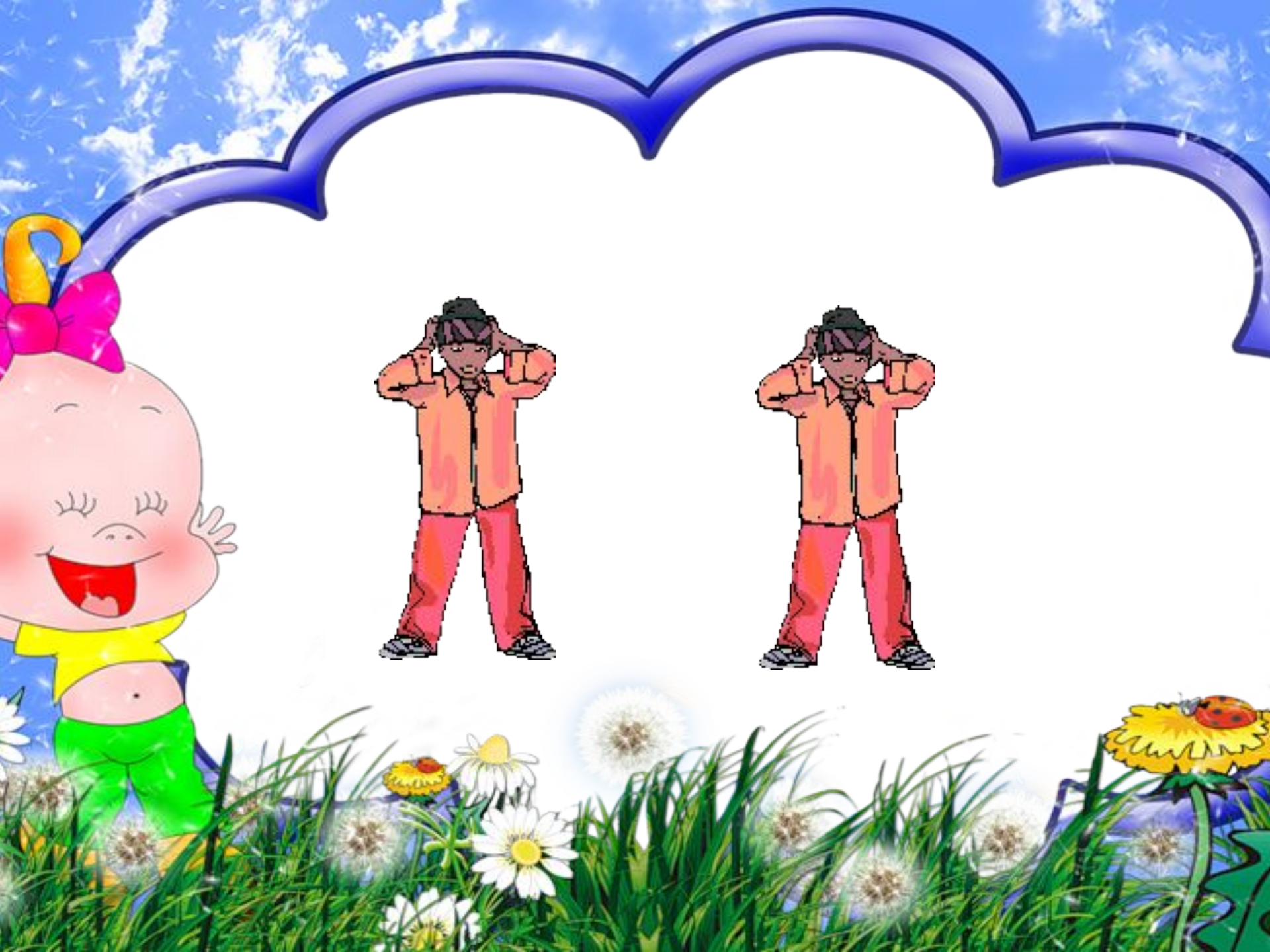

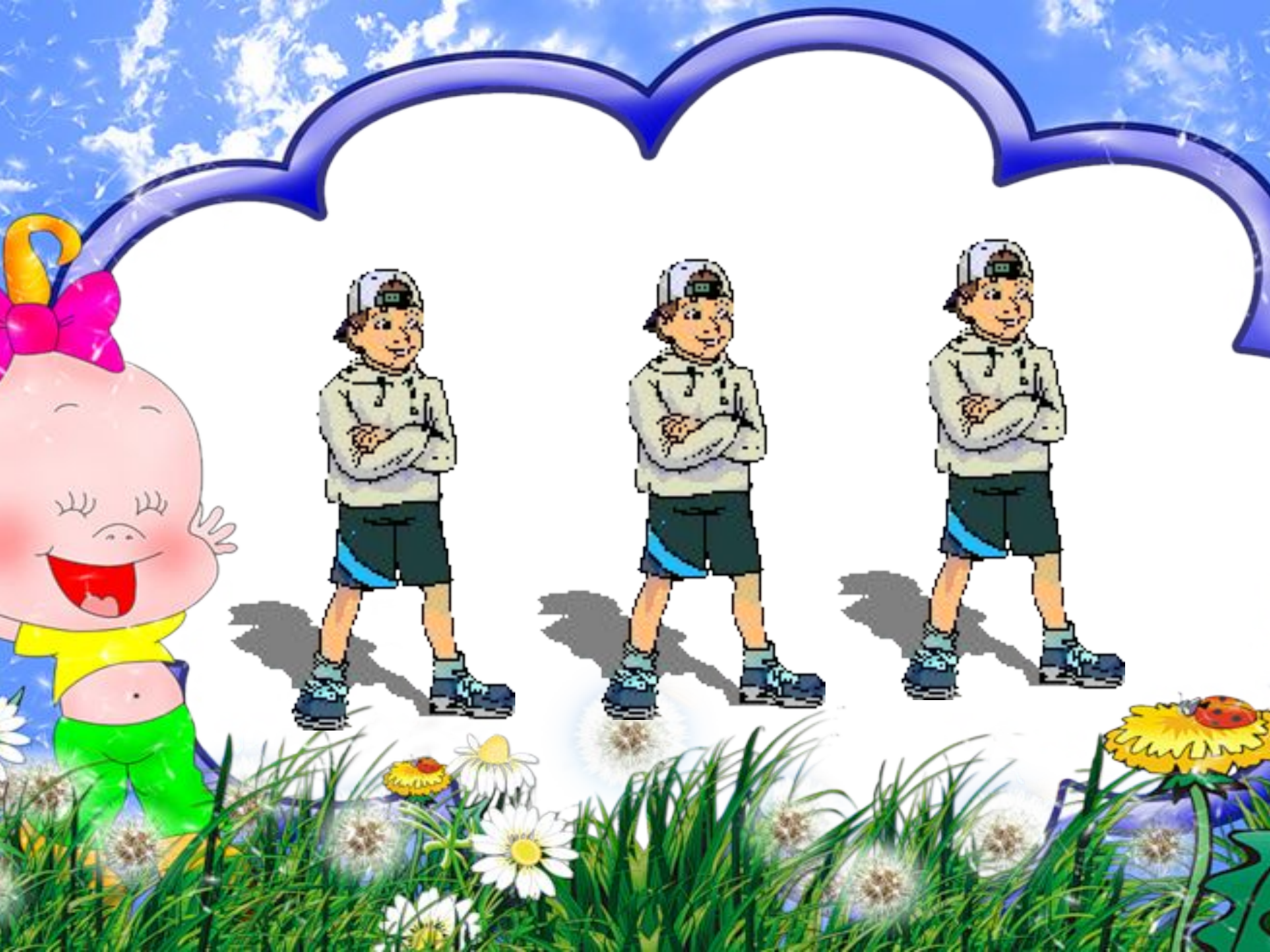

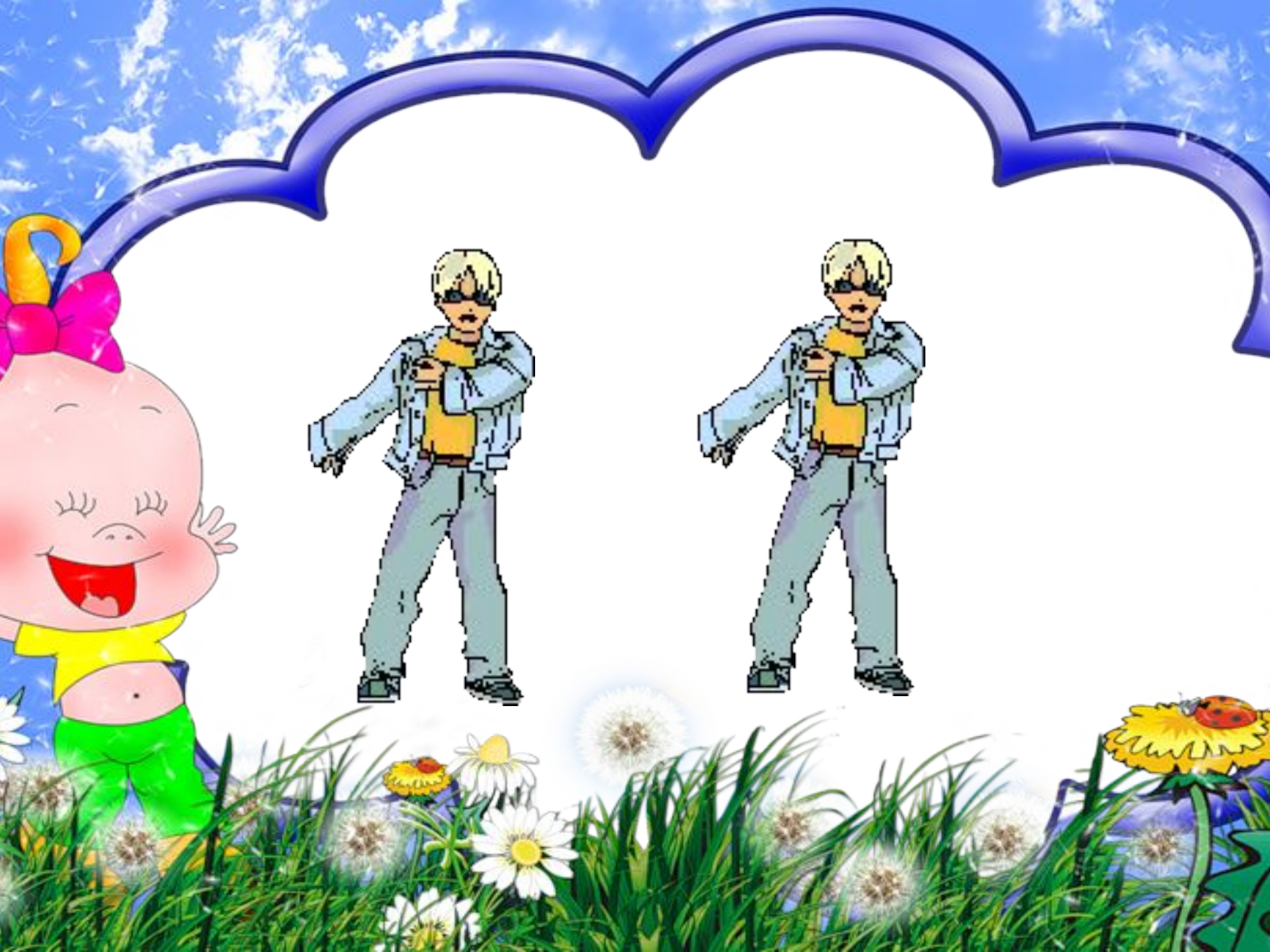

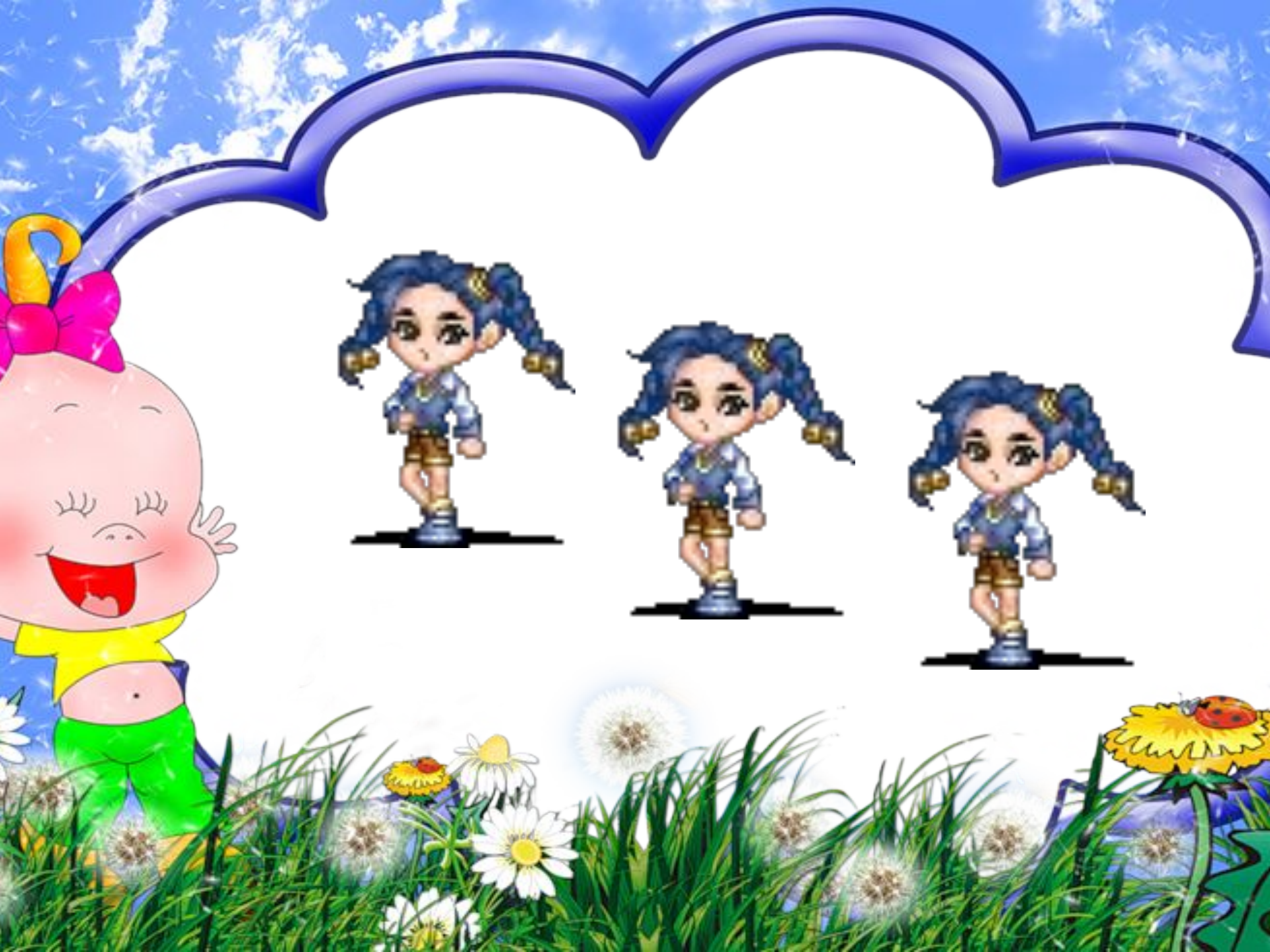

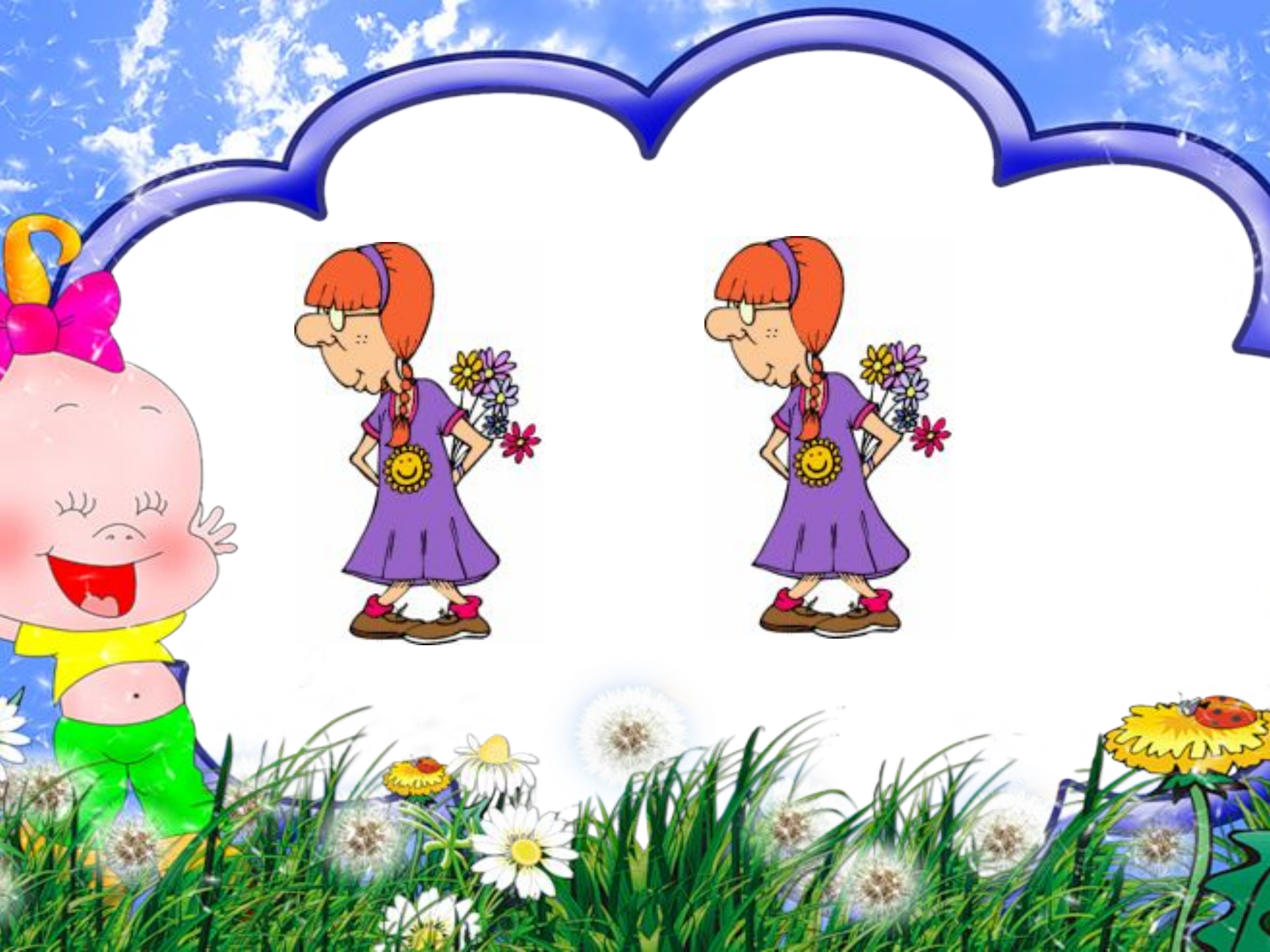

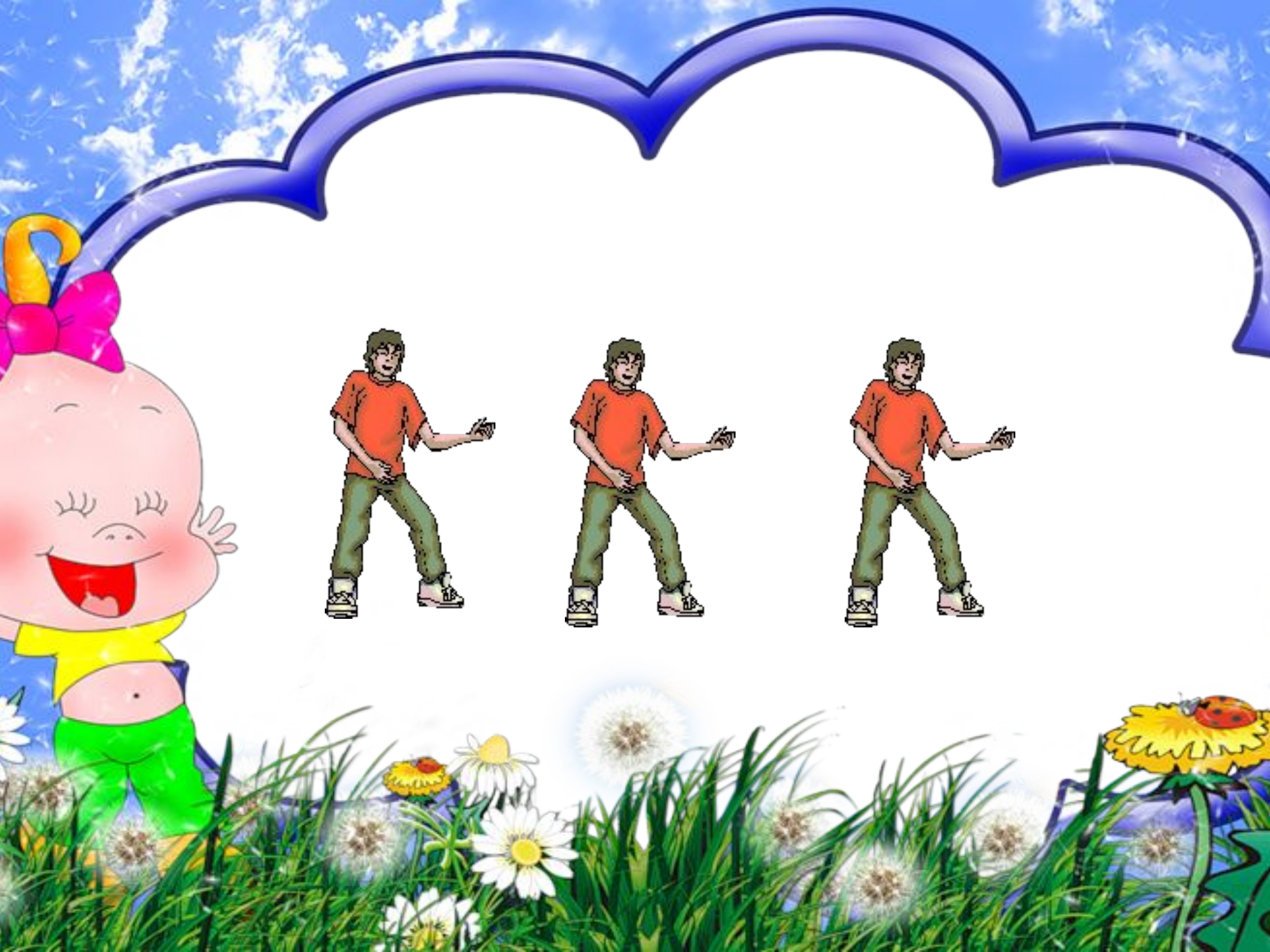

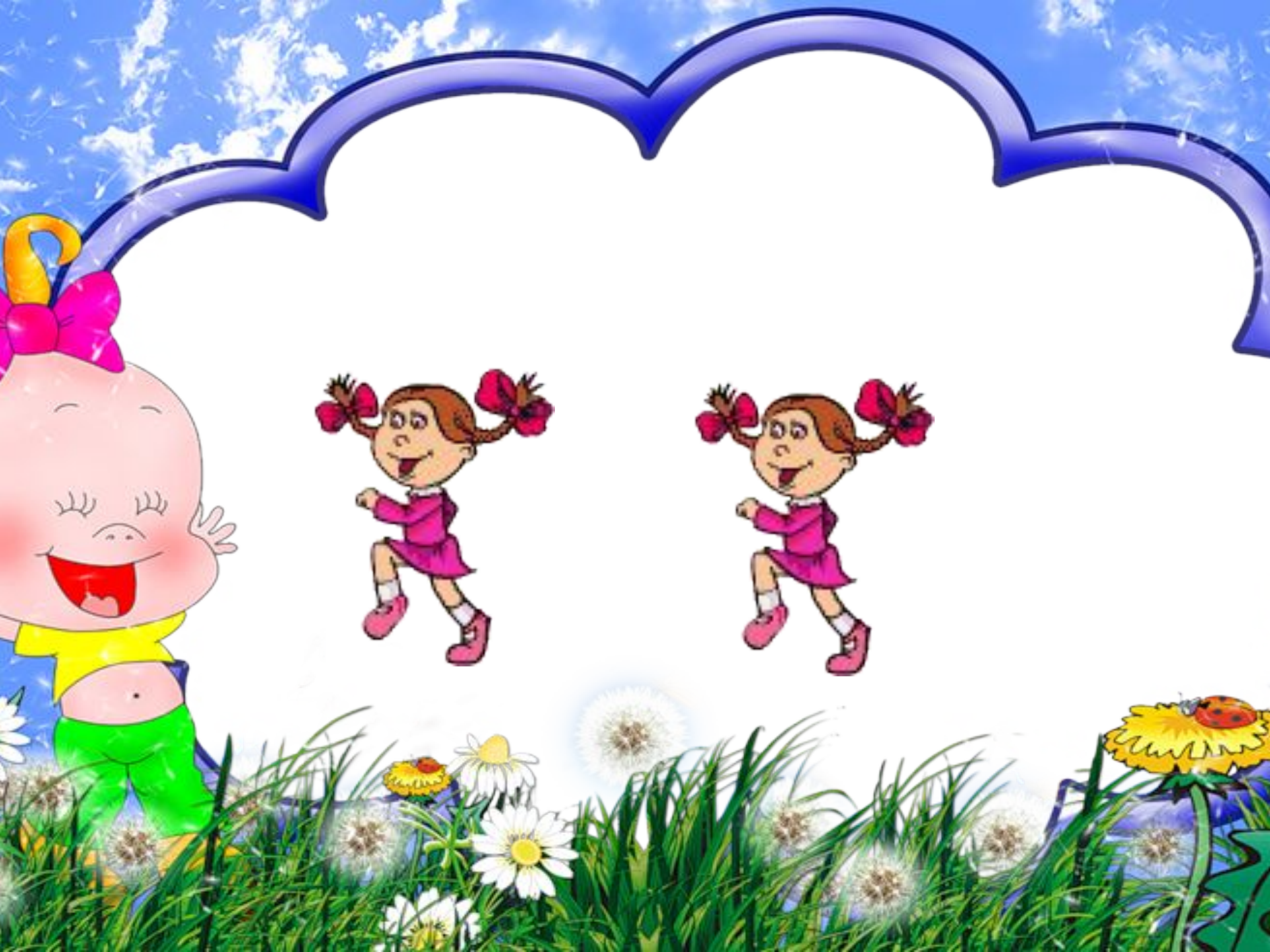

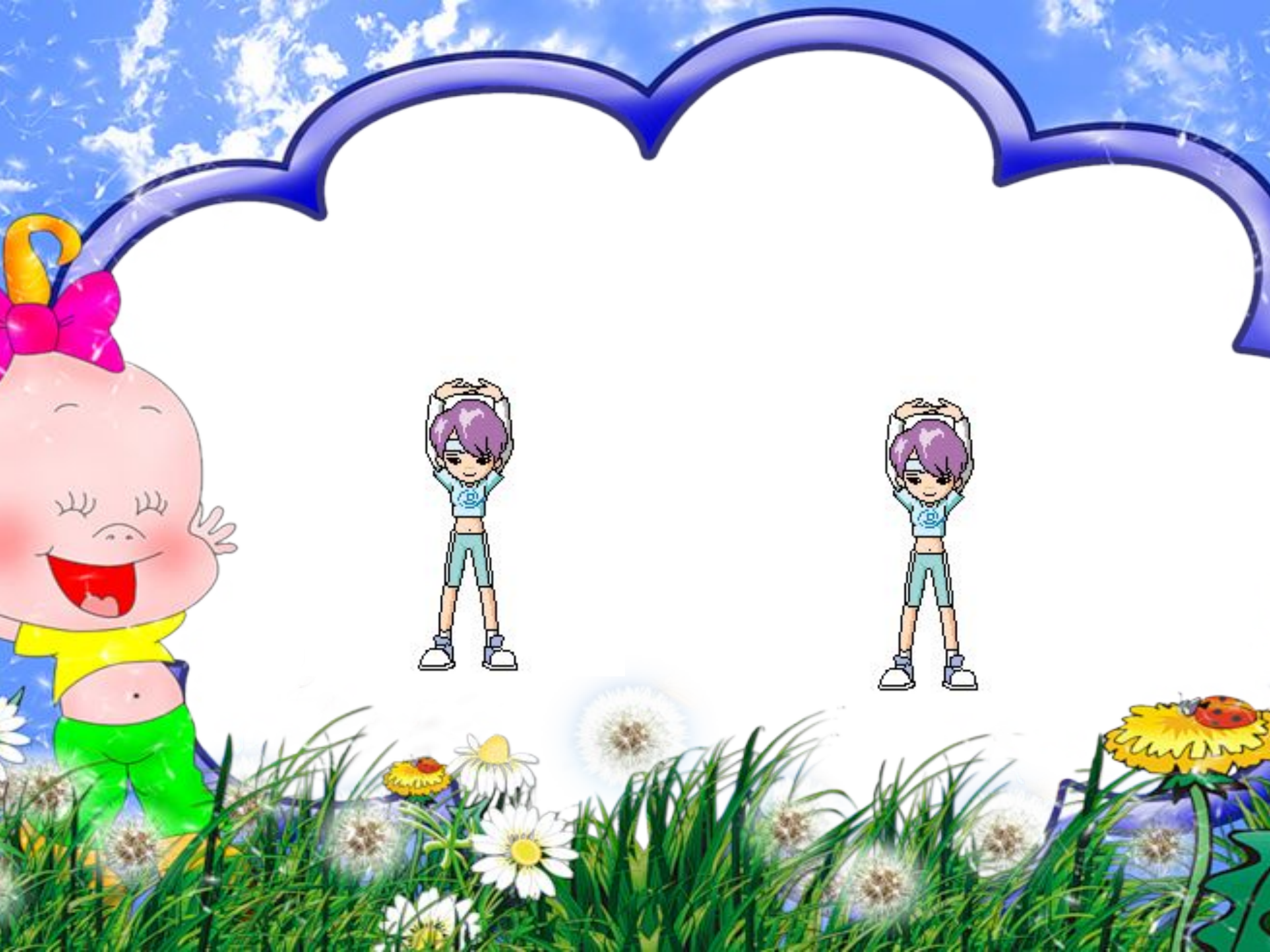

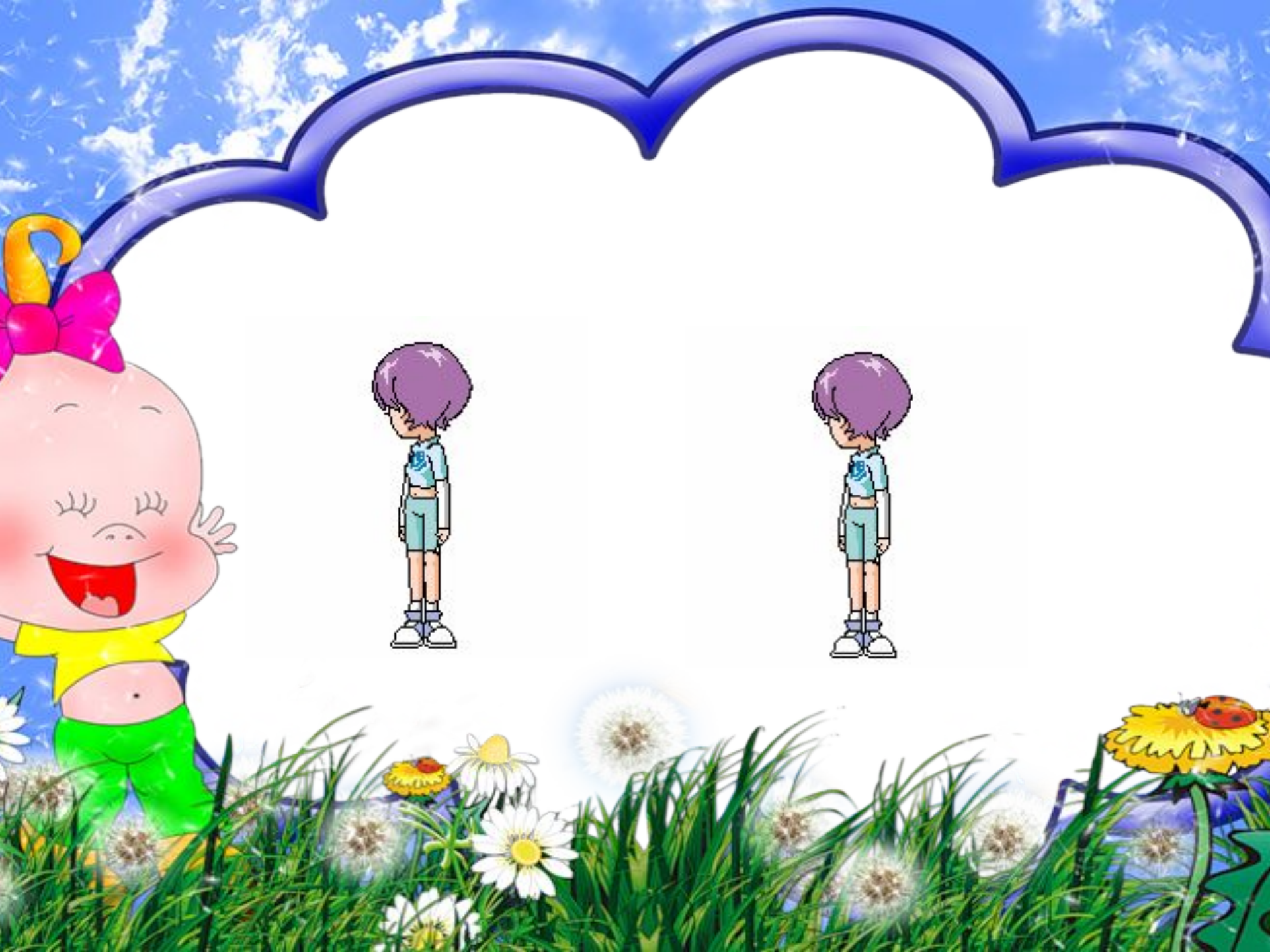

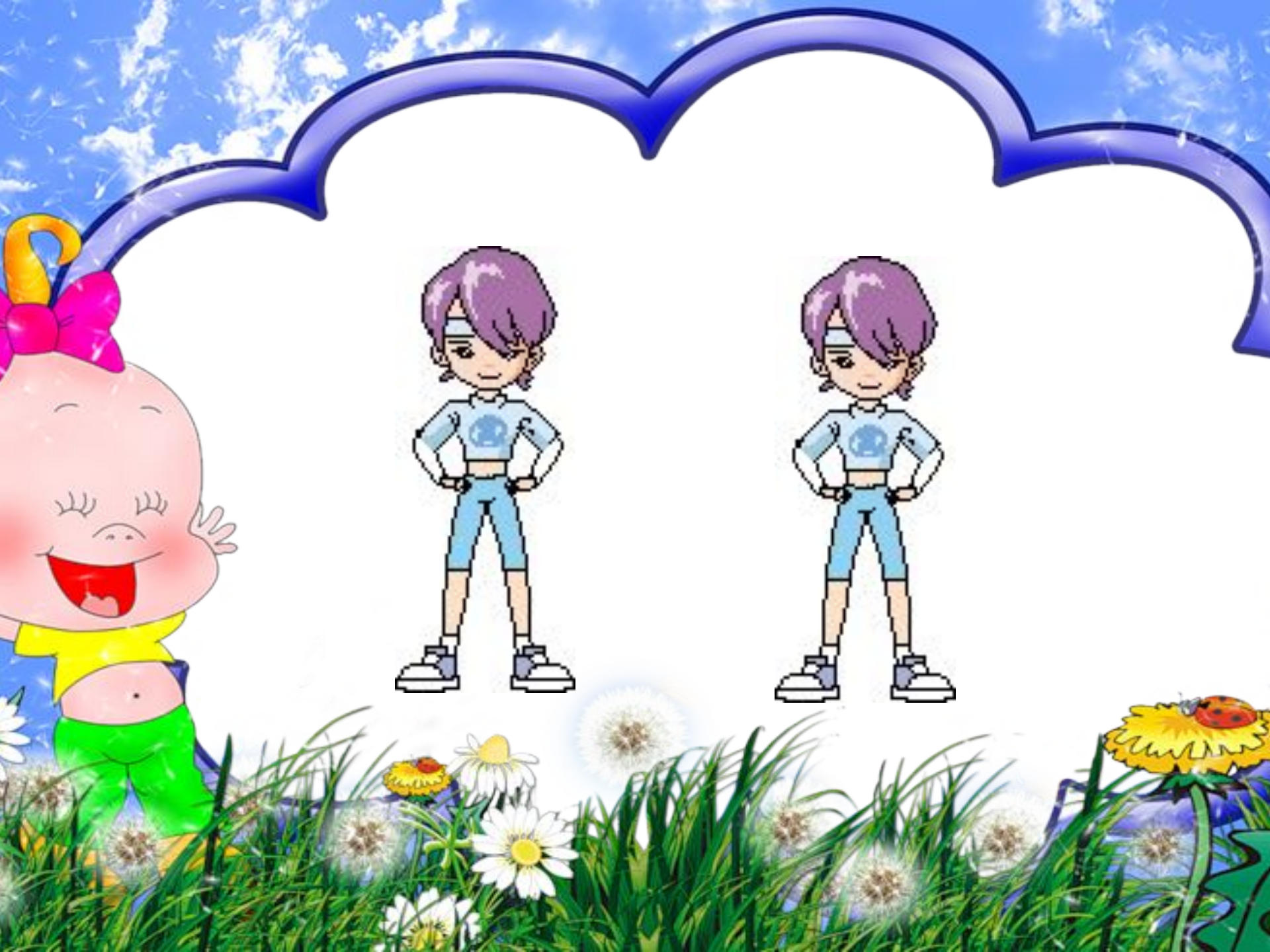

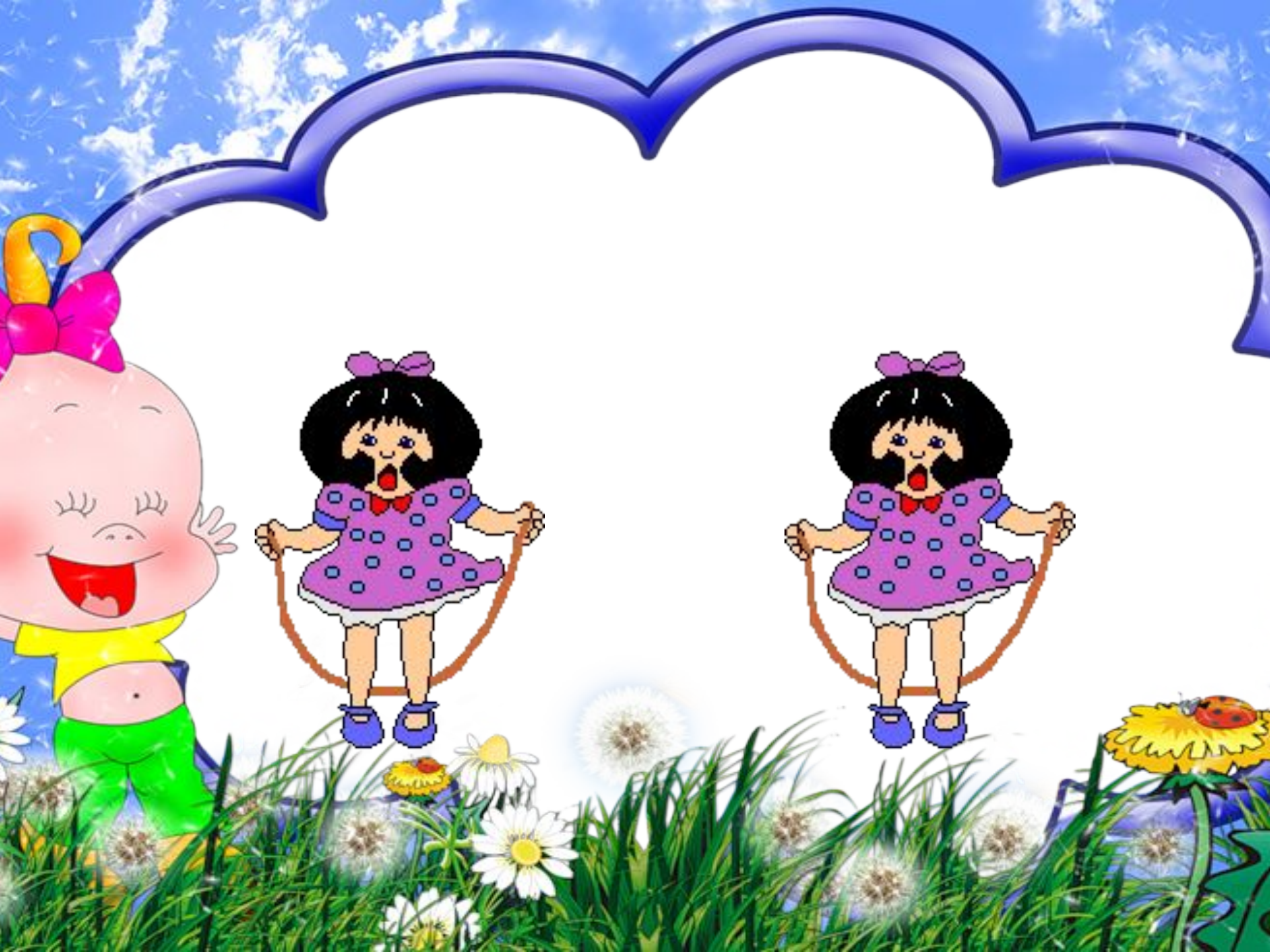

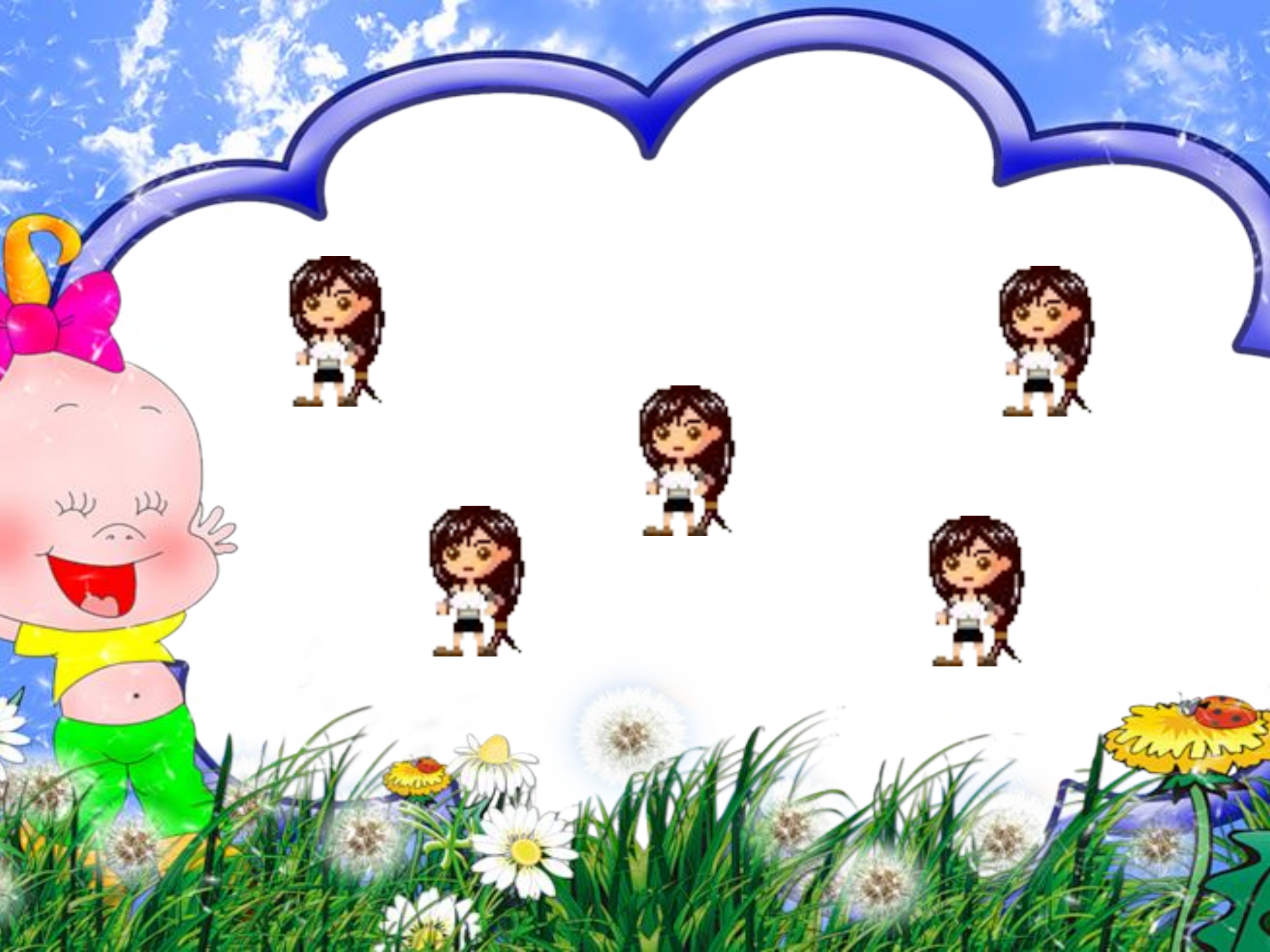

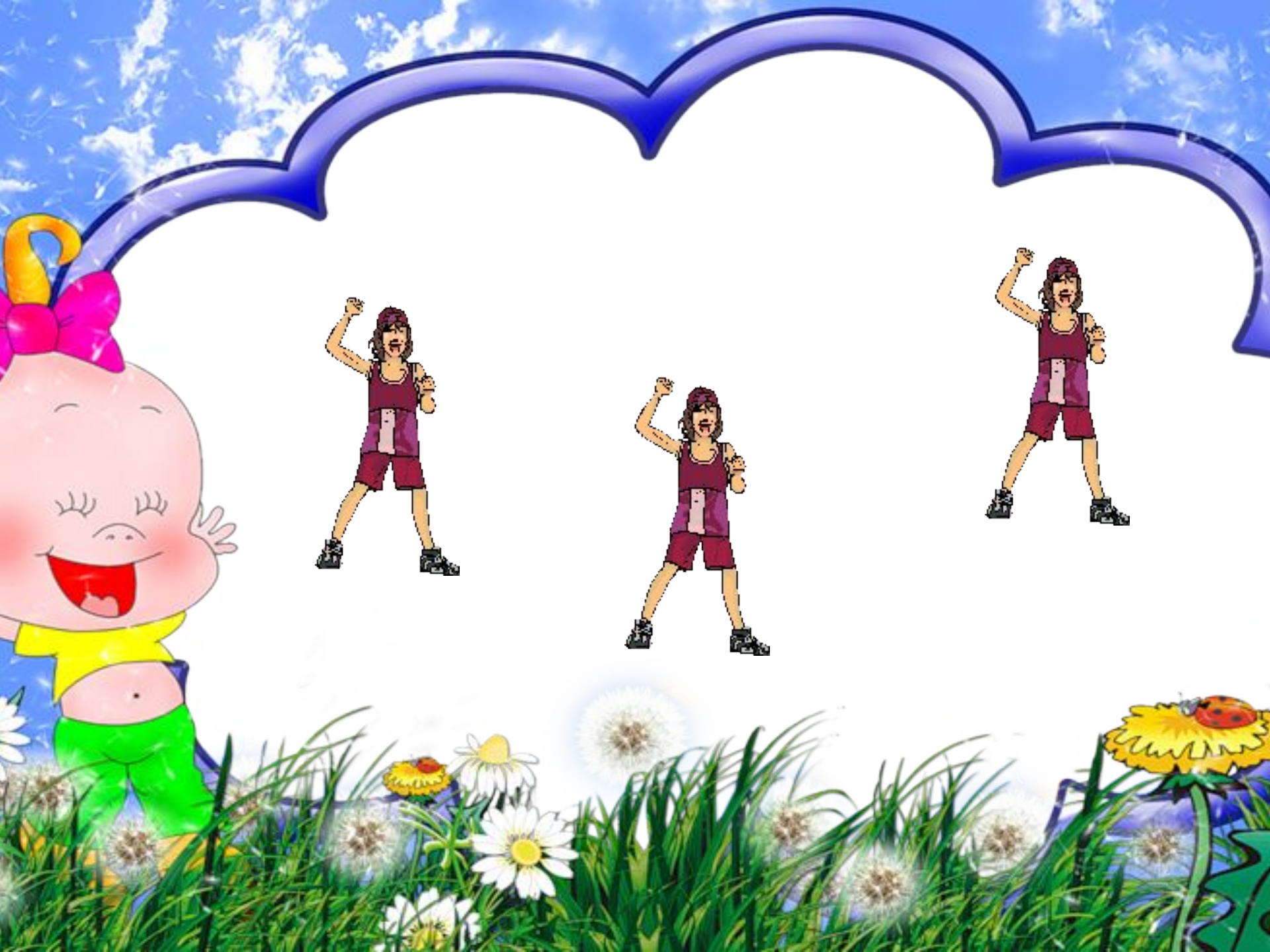

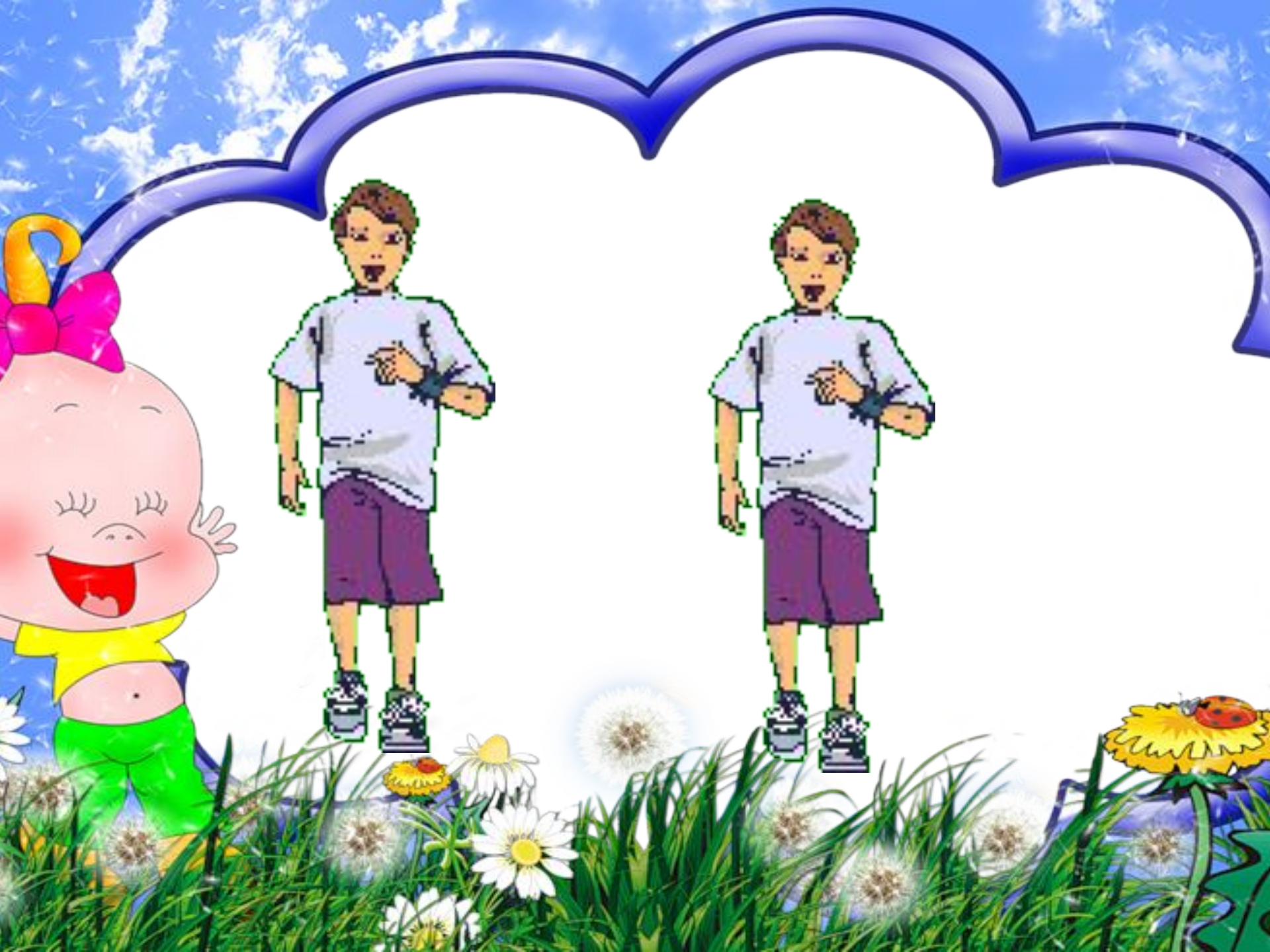

МОЛОДЦЫ!

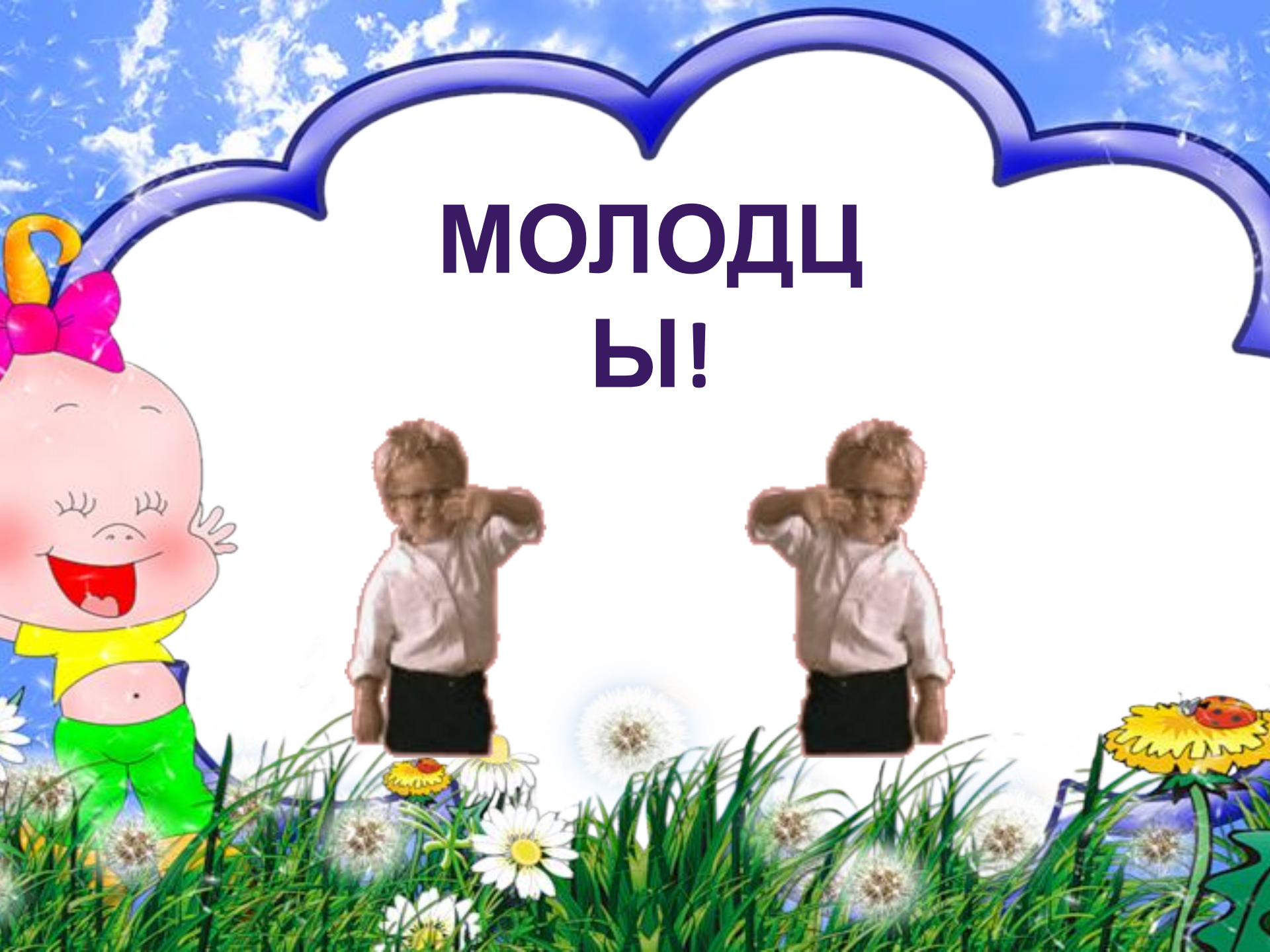

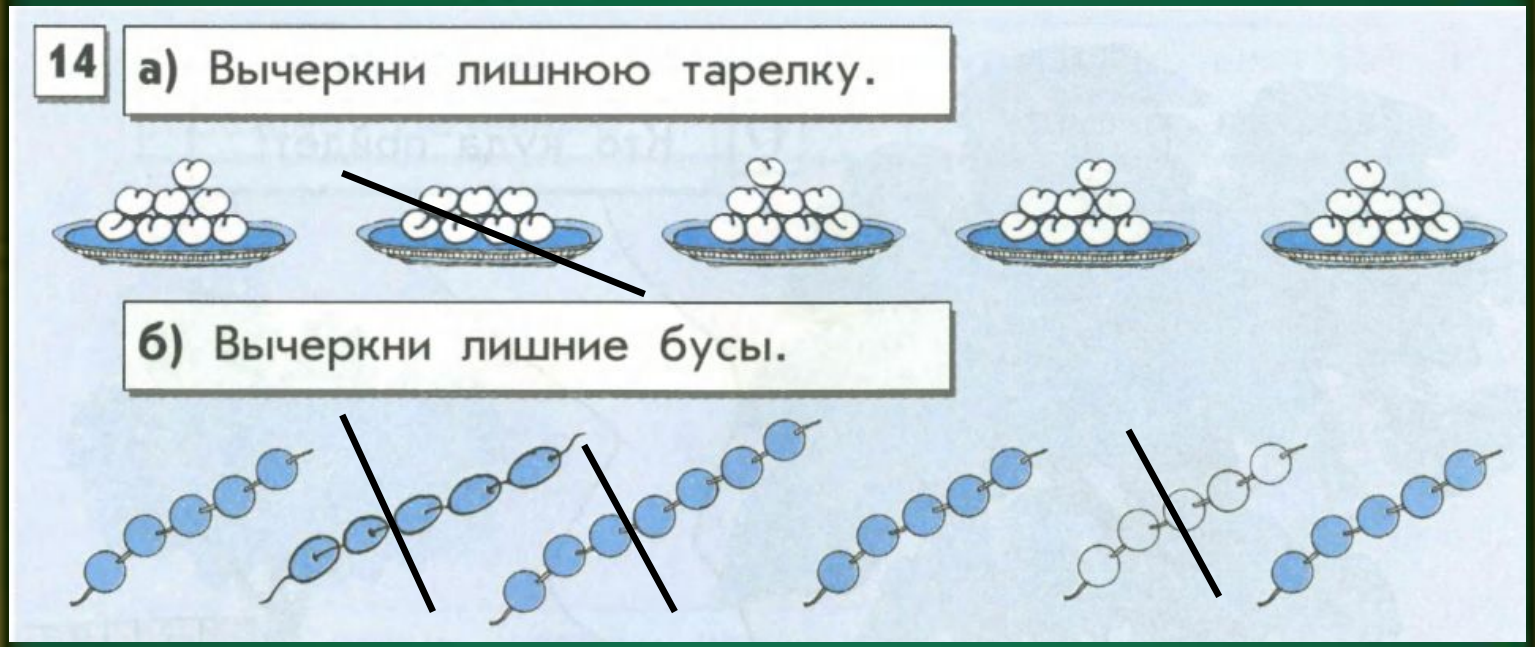
14
а)

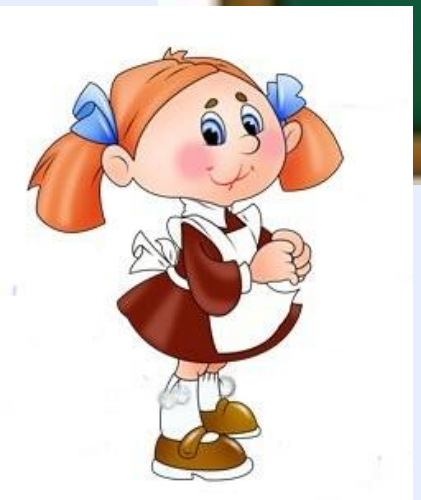

Вычеркни лишнюю тарелку.
б)

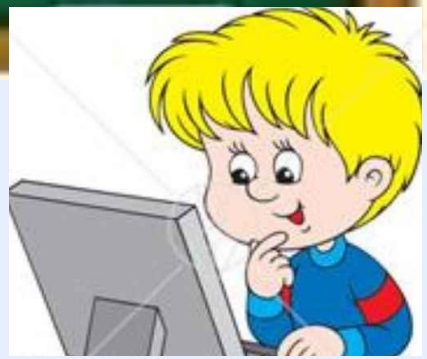

Вычеркни лишние бусы.

* **15**

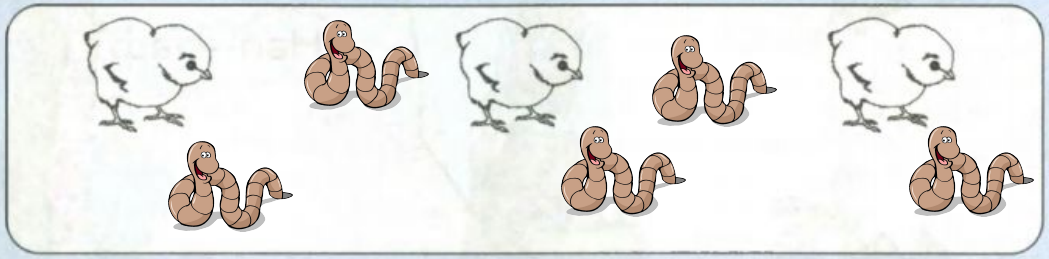

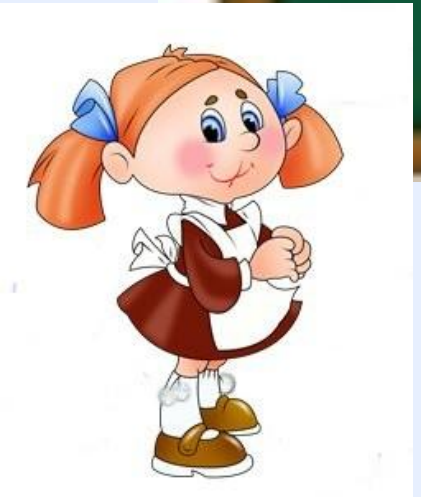

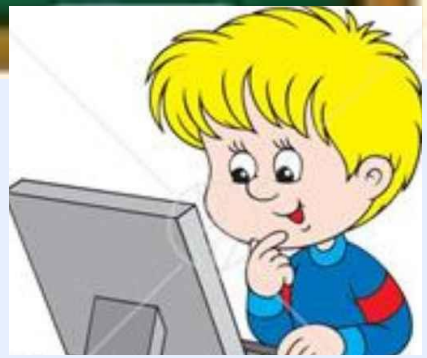

Нарисуй столько червячков, чтобы каждому цыплёнку достался хотя бы один червяк. Раскрась рисунок.

16

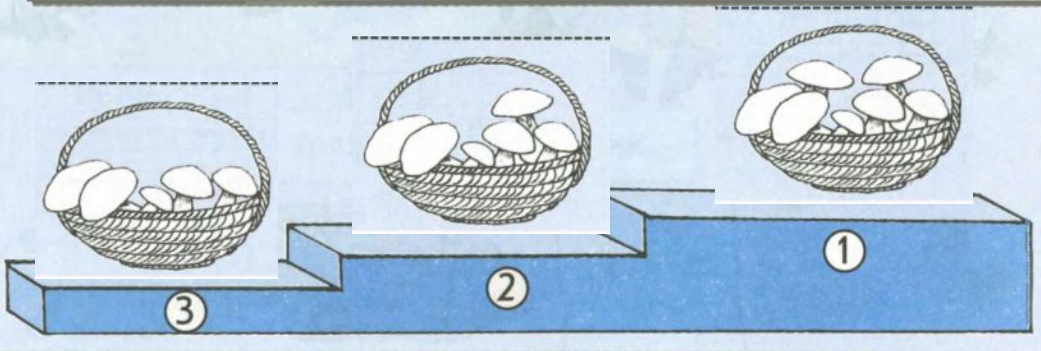

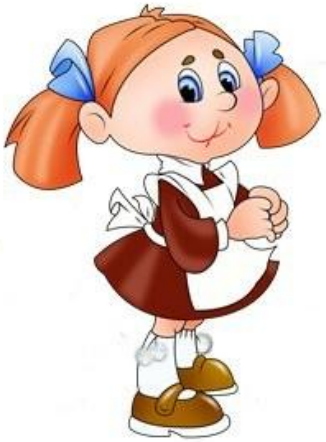

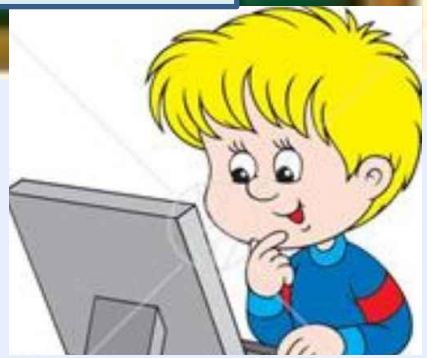

Три мальчика соревновались, кто соберёт больше грибов. Вырежи корзинки с грибами и наклей их на пьедестал так, чтобы на нижней ступеньке оказалось меньше всего грибов, а на верхней больше всего. Раскрась корзинки и грибы.

сравн
и

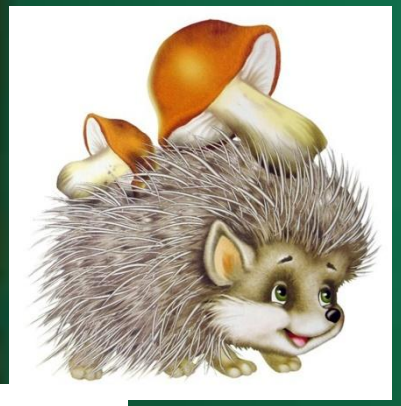

<

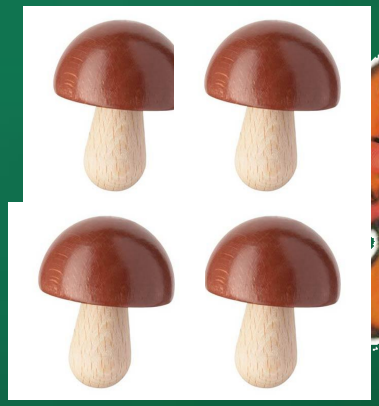

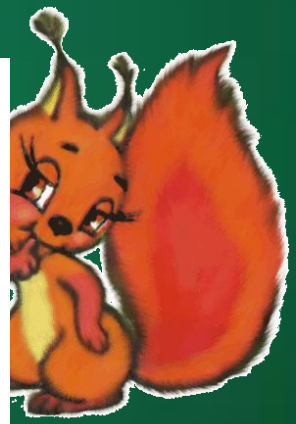

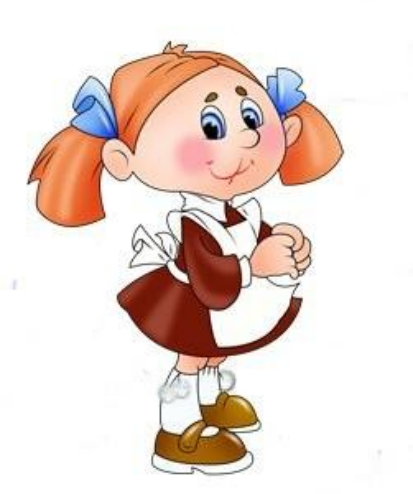

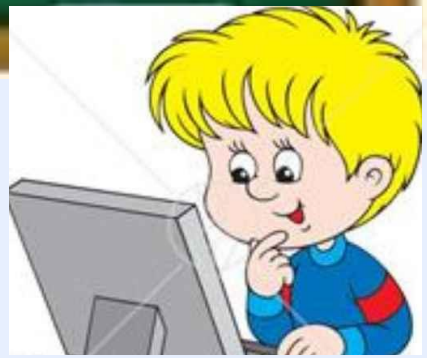

сравни

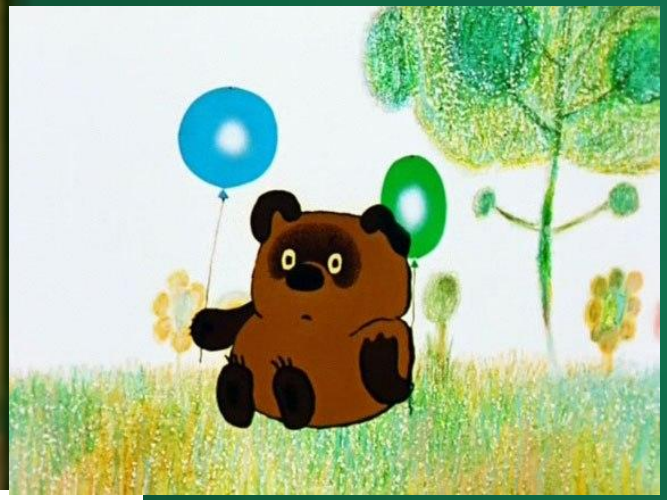

>

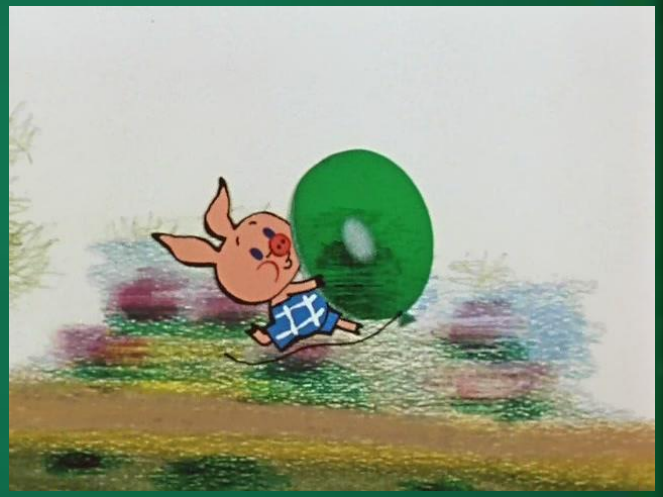

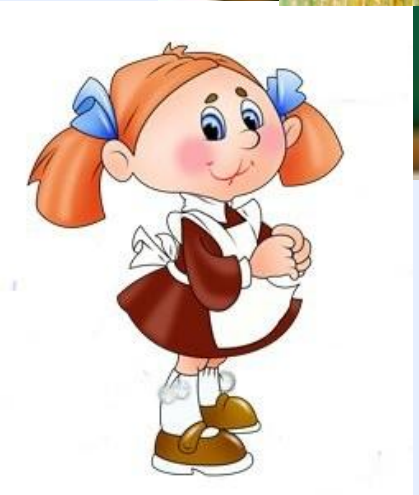

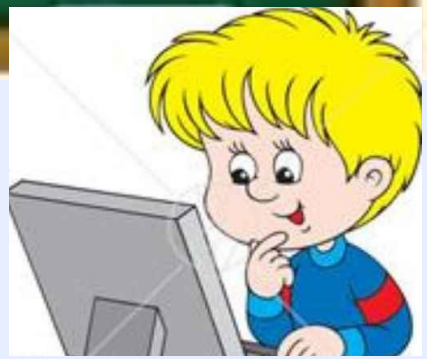

сравн
и

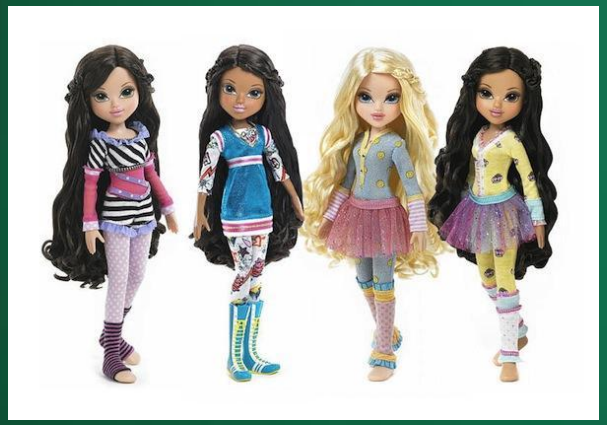

>

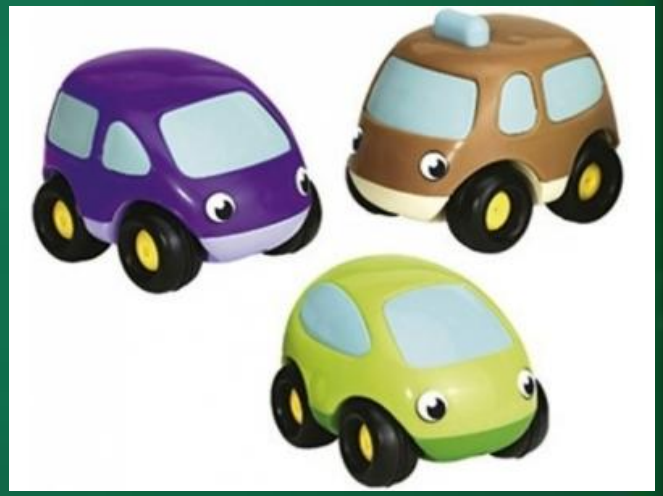

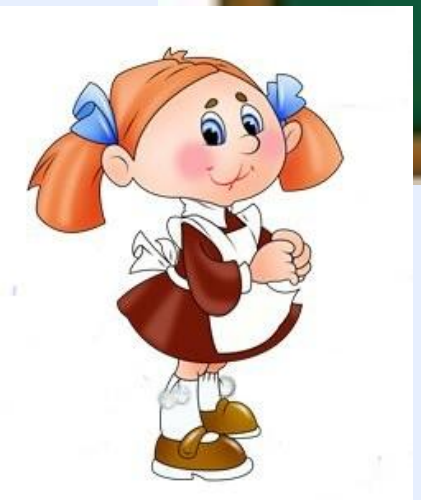

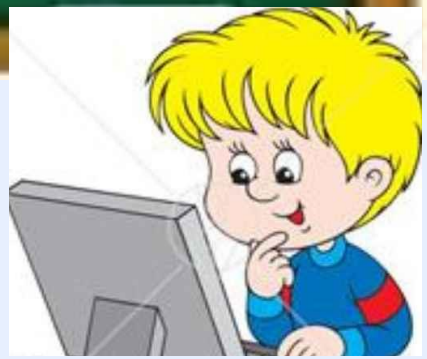

сравни

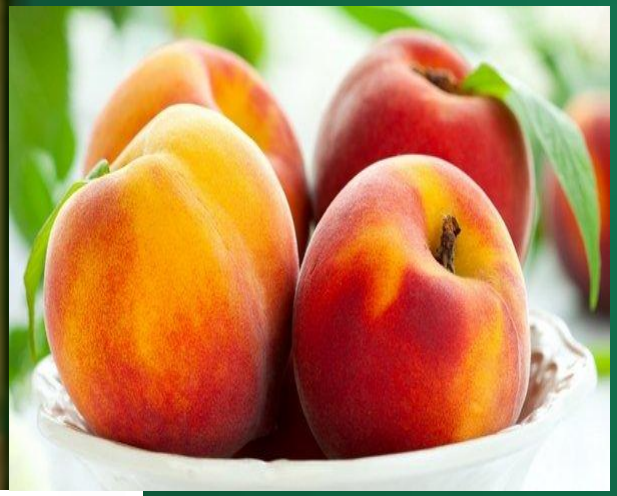

<

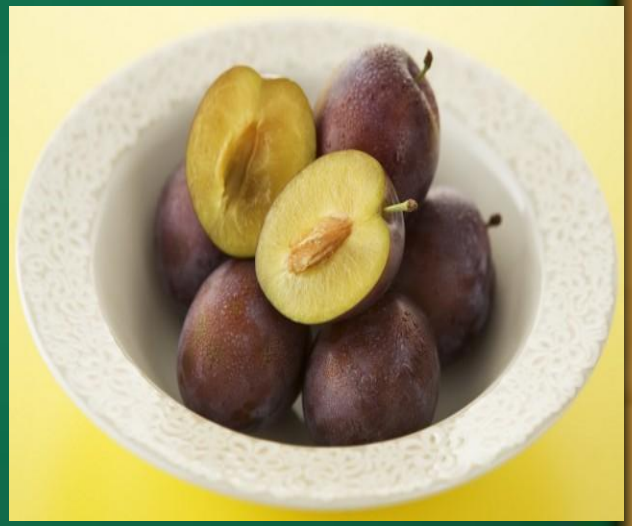

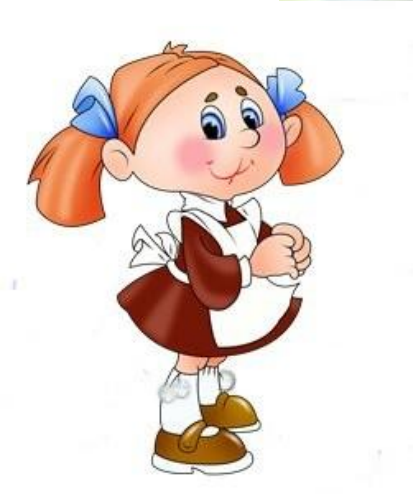

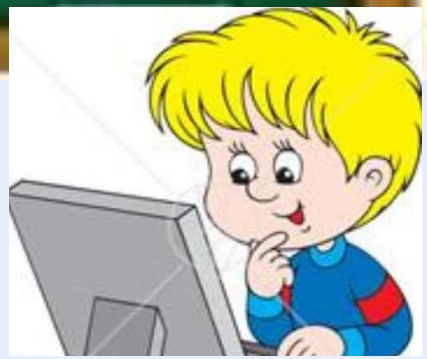

сравни

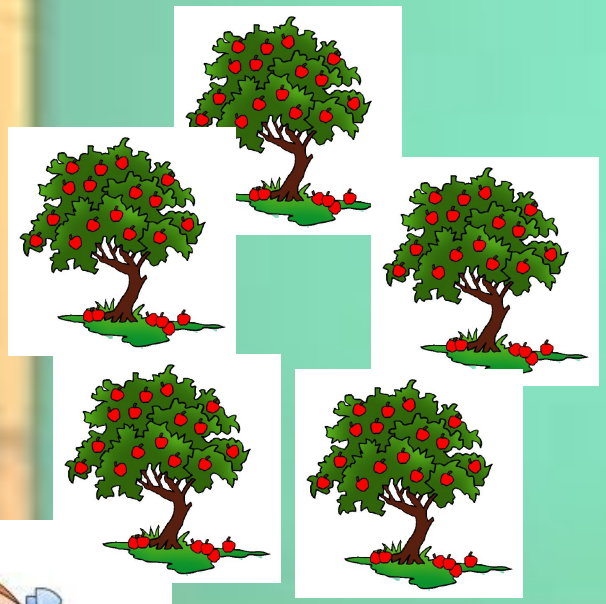

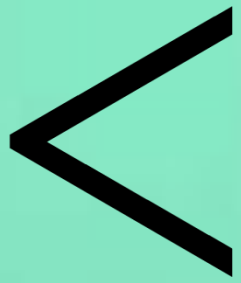

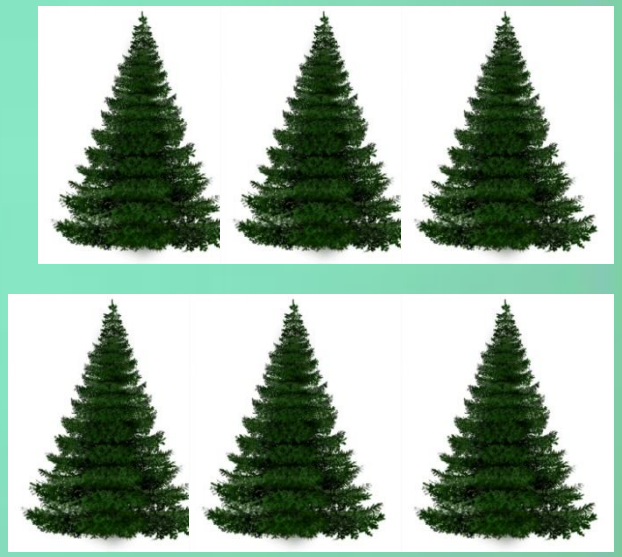

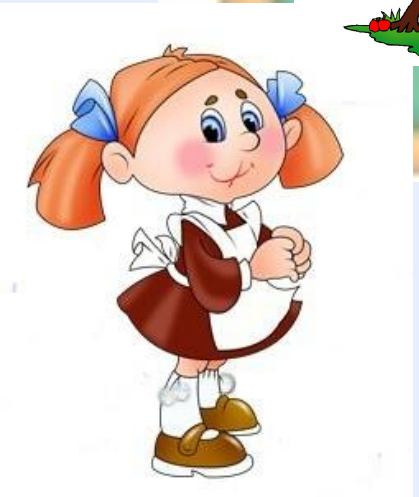

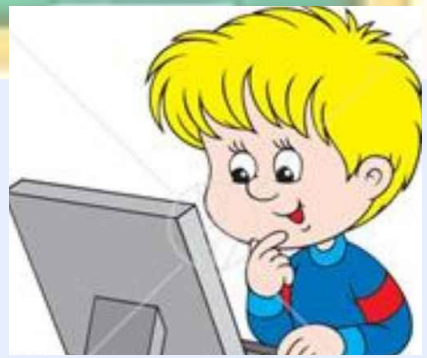

У Маши 7 монет, а у Вовы – меньше.
Сколько монет у Вовы?

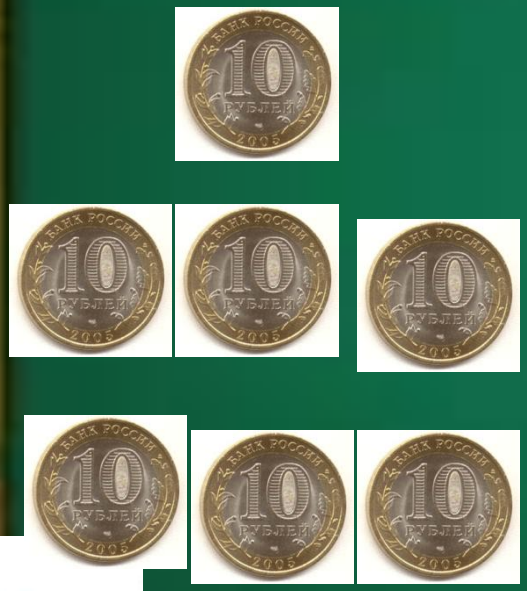

>

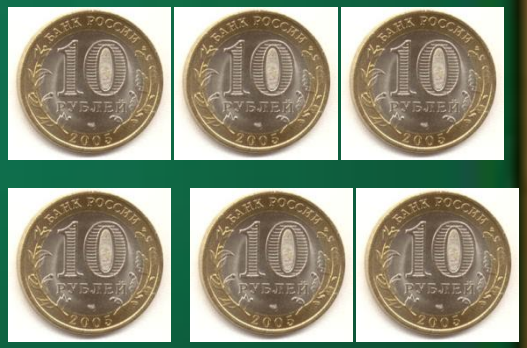

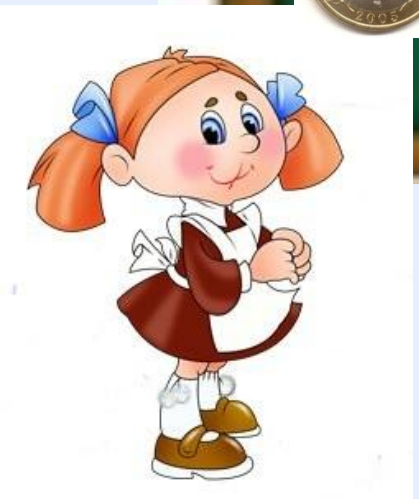

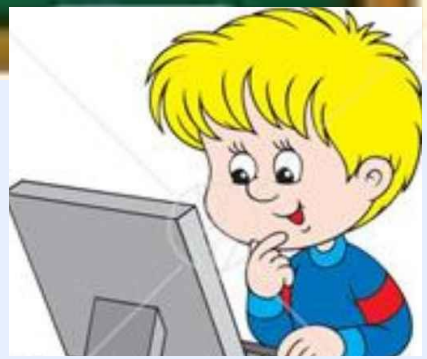