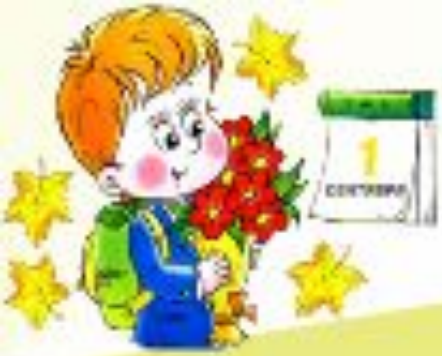

Составные части объектов
Объекты с необычным составом

Королёва Ирина Николаевна
учитель начальных классов
МКОУ СОШ №2
г.Нефтекумск

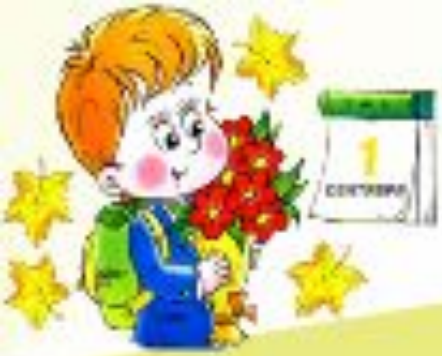

ЧЬИ КОЛЁСА?

1 Заполни схему состава велосипеда. Найди на рисунках предметы и существа с похожими частями. Подпиши под рисунками номера составных частей велосипеда.

ВЕЛОСИПЕД

- 1 РАМА
- 2 РУЛЬ
- 3 СЕДЛО
- 4 _____
  - 6 ОБОД
  - 7 ПОКРЫШКА
  - 8 _____
- 5 _____

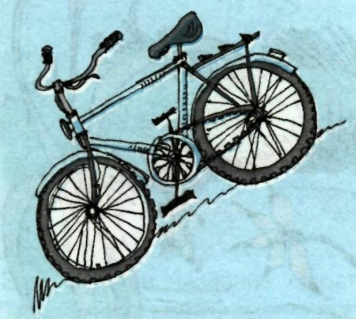

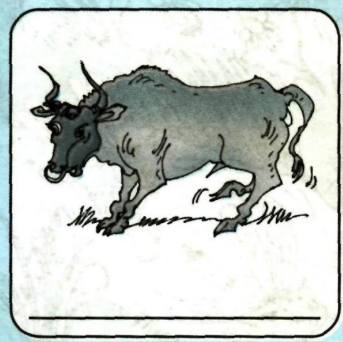

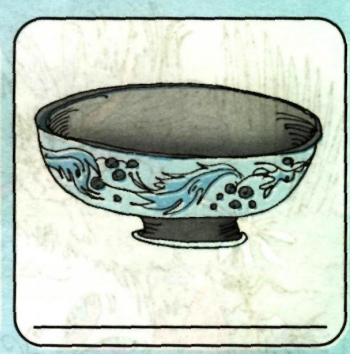

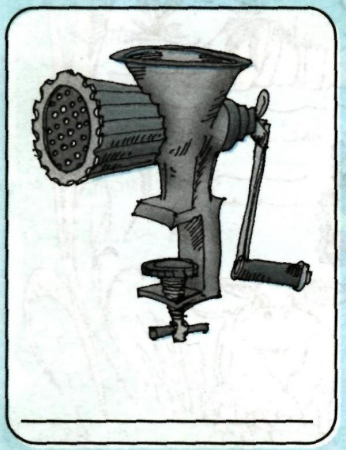

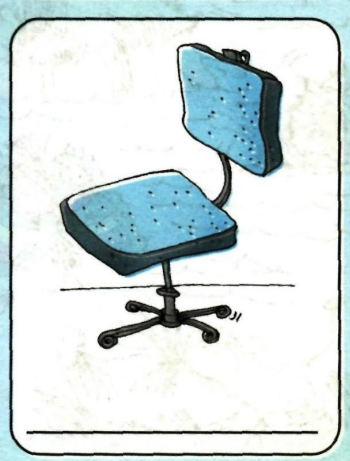

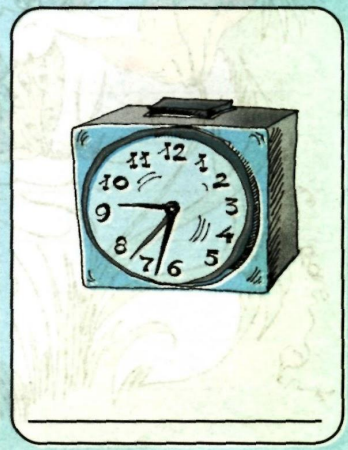

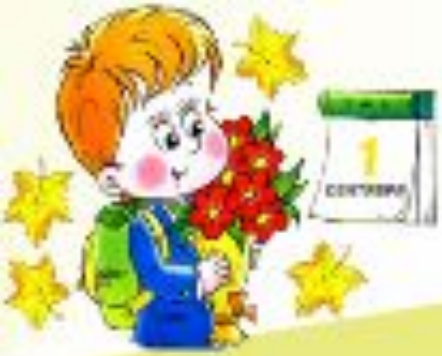

Заполни схему состава велосипеда

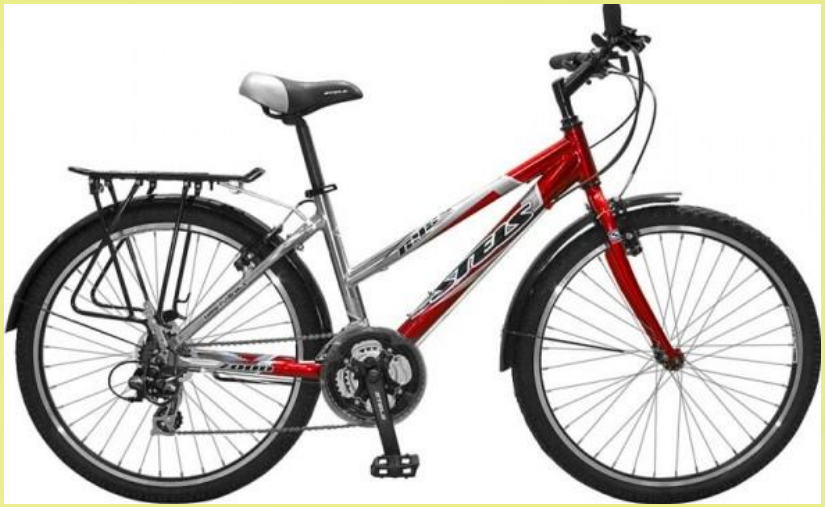

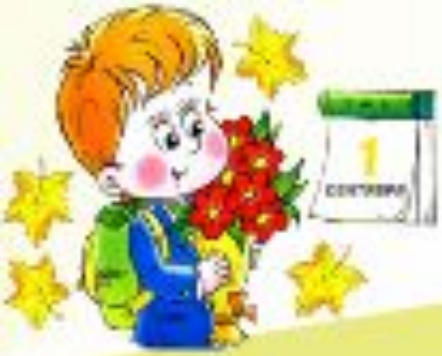

ВЕЛОСИПЕД

- 1 РАМА
- 2 РУЛЬ
- 3 СЕДЛО
- **4 КОЛЕСО**
  - 5 ОБОД
  - 7 ПОКРЫШКА
  - **8 СПИЦА**
- **5 ПЕДАЛЬ**

1. Рама
2. Руль
3. Седло
4. Колесо
5. Педаль
6. Обод
7. Покрышка
8. Спица

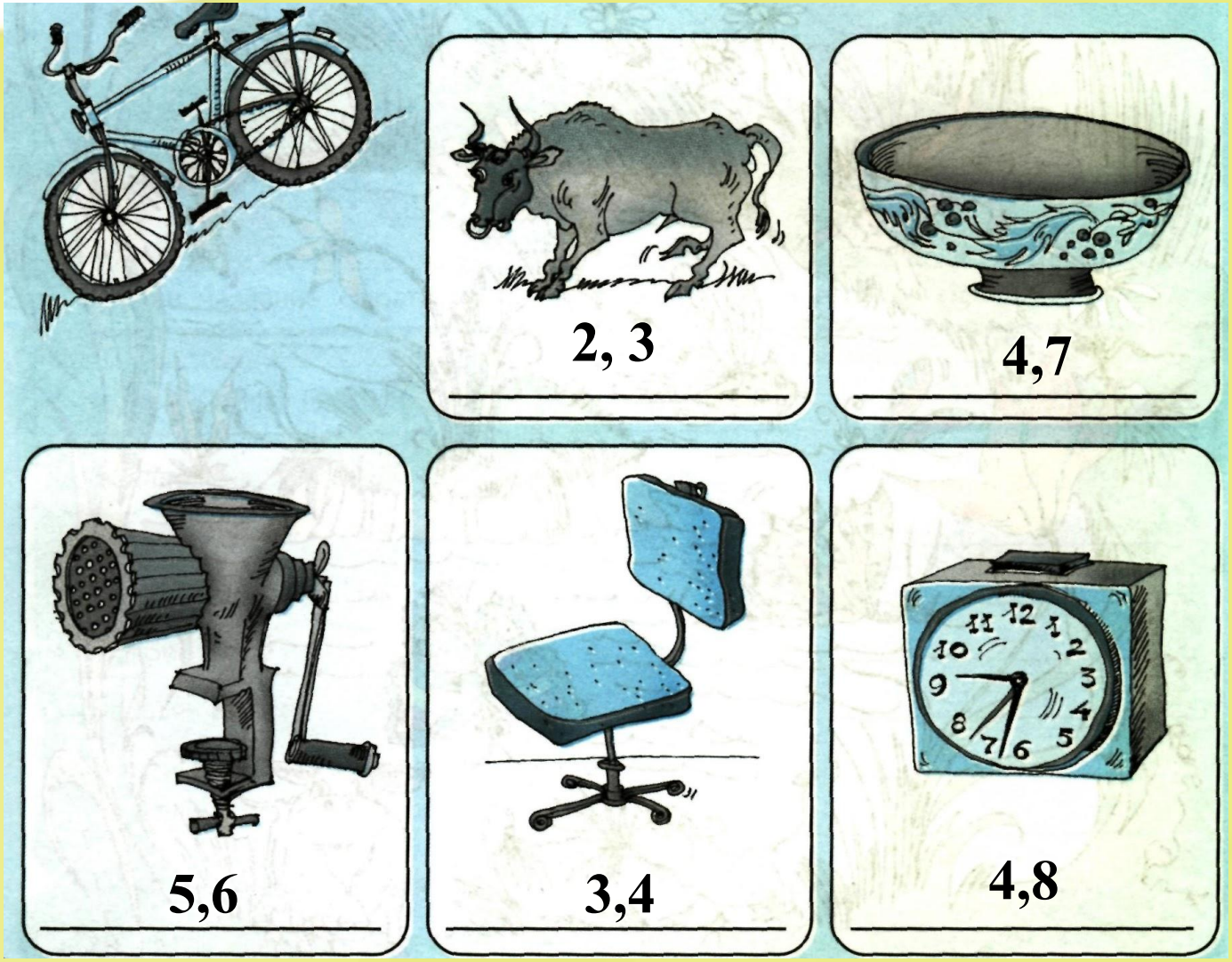

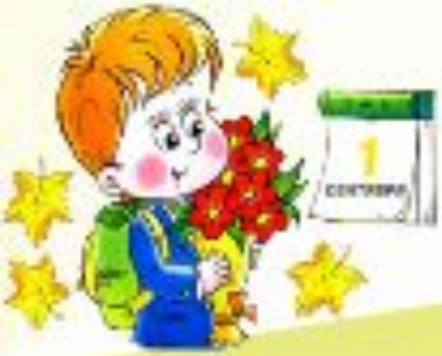

2

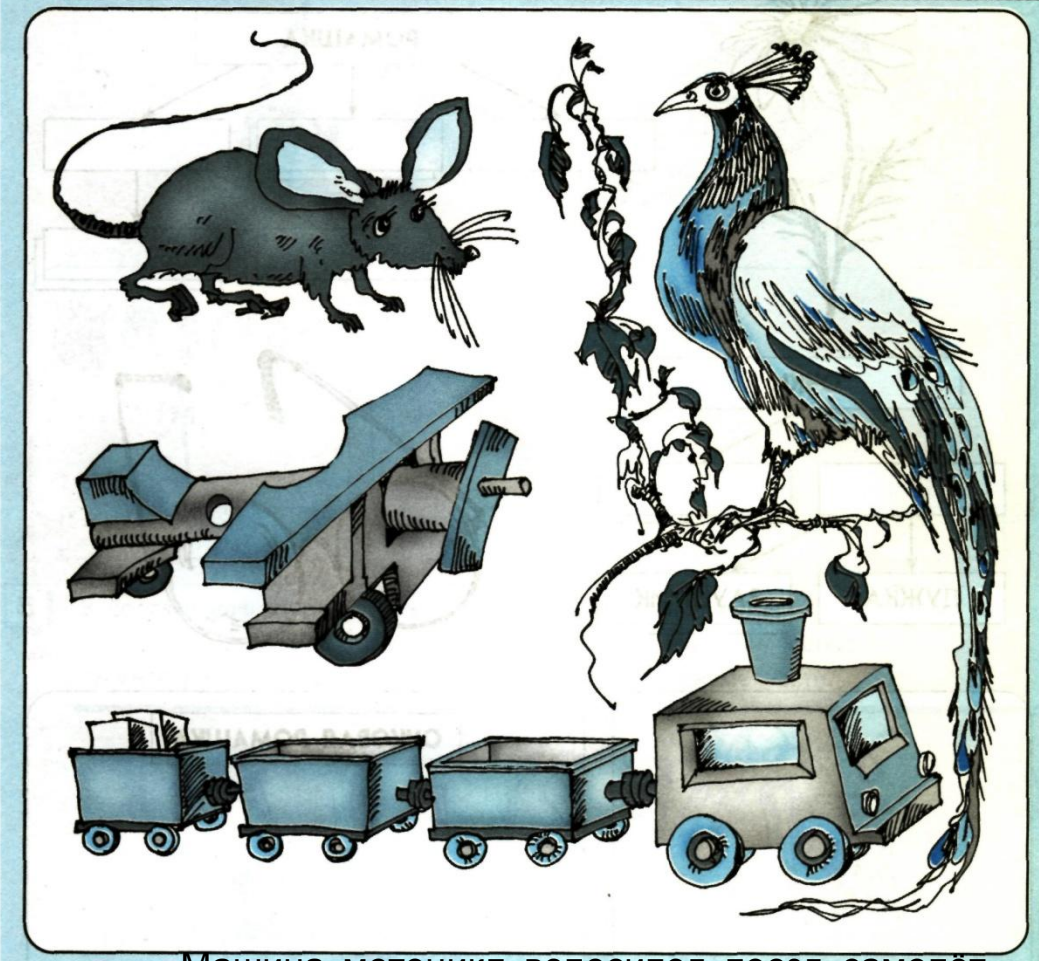

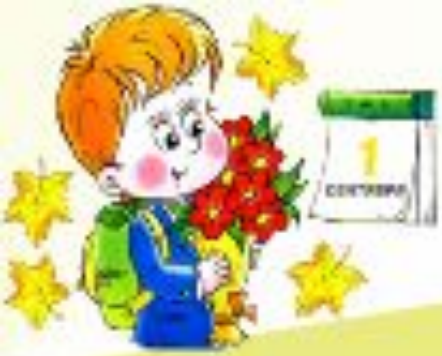

В составе каких предметов и существ есть такие части? (Запиши как можно больше названий рядом с каждой частью.) Раскрась рисунок, на котором есть все перечисленные части.

КОЛЕСО Машина, мотоцикл, велосипед, поезд, самолёт, кресло, мельница, колесо обозрения

ОКНО Дом, машина, самолёт, поезд, касса

ХВОСТ Зверь, птица, самолёт, поезд

КРЫЛО Птица, летучая мышь, бабочка, самолёт

3

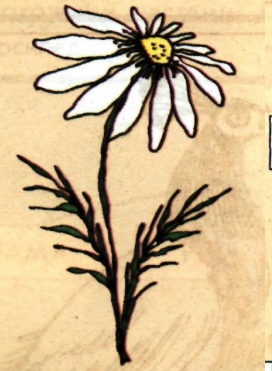

Заполни схемы состава очков и ромашки. Придумай, как должна выглядеть «очковая ромашка». Нарисуй её и заполни схему состава.

РОМАШКА

ОЧКИ

ДУЖКА

ЗАУШНИК

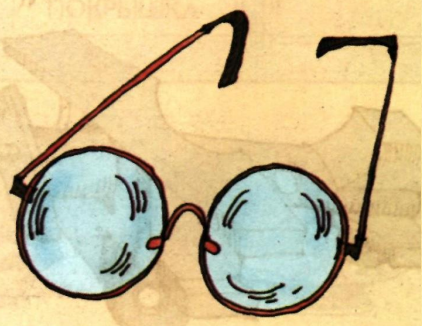

ОЧКОВАЯ РОМАШКА

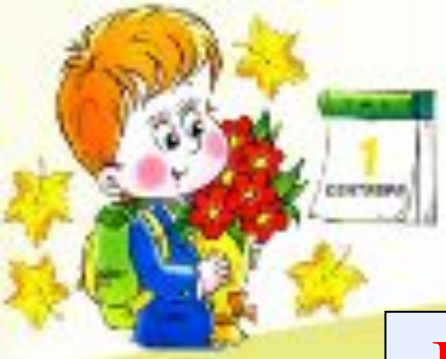

Заполни схему состава очков и ромашки.

Ромашка

- Стебель
- Лист
- Цветок
  - Серединка
  - Лепесток

Очки

- Оправа
  - Дужка
  - Заушник
- Стекло

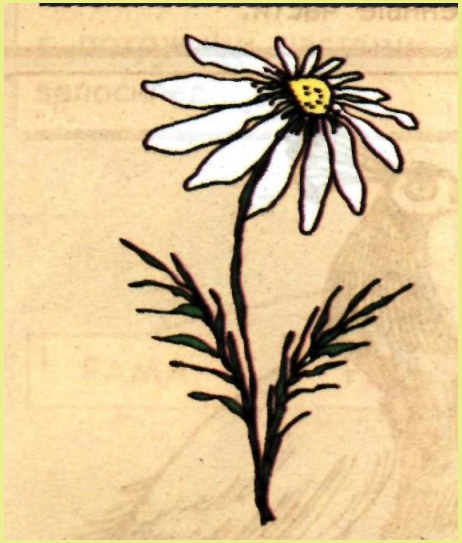

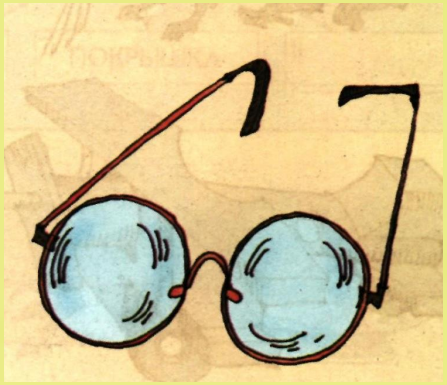

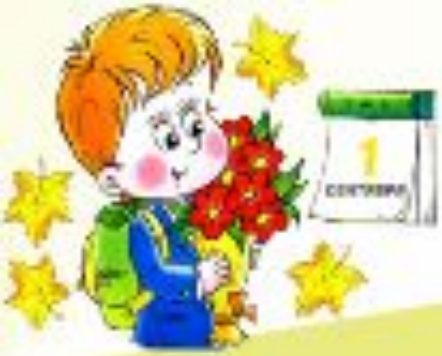

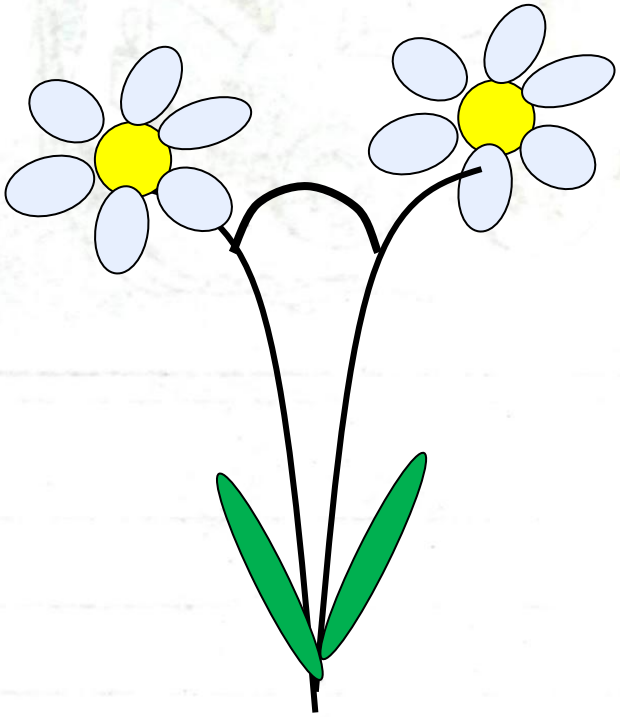

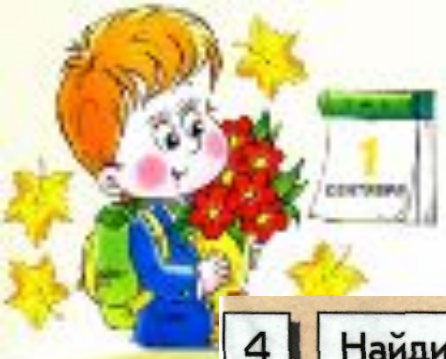

ОЧКОВАЯ РОМАШКА

- Стебель
- Лист
- Цветок
  - Серединка
  - Лепесток
- Дужка

4 Найди подсказки среди нарисованных предметов и дай названия двум фантастическим тюльпанам. Придумай и нарисуй ещё один необычный тюльпан.

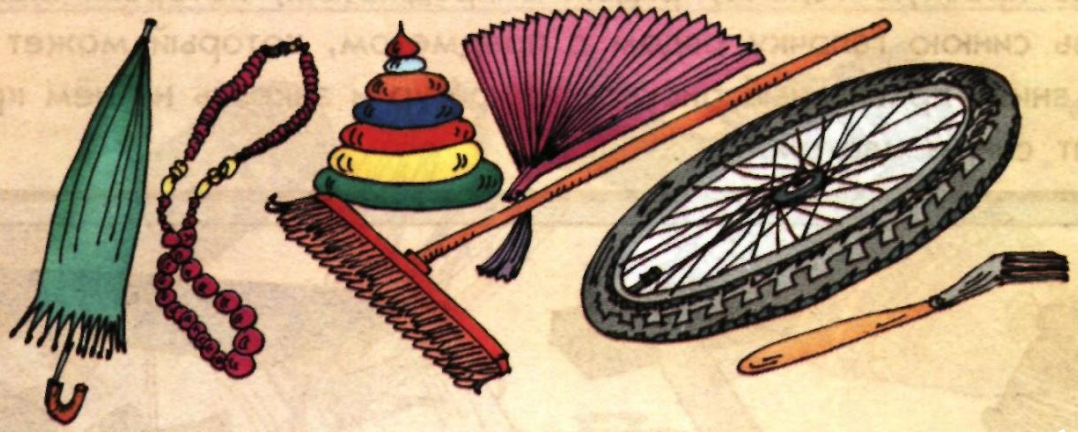

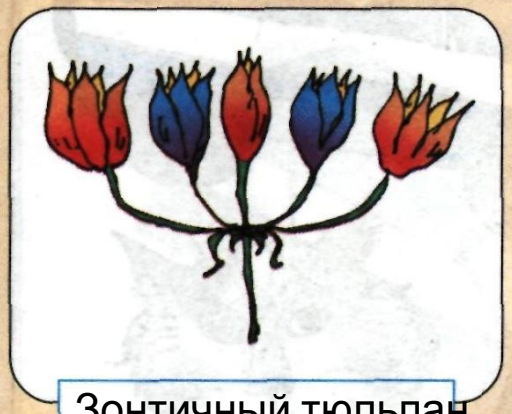

Зонтичный тюльпан

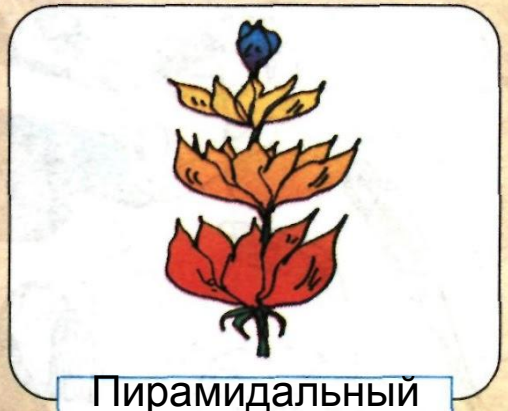

Пирамидальный тюльпан

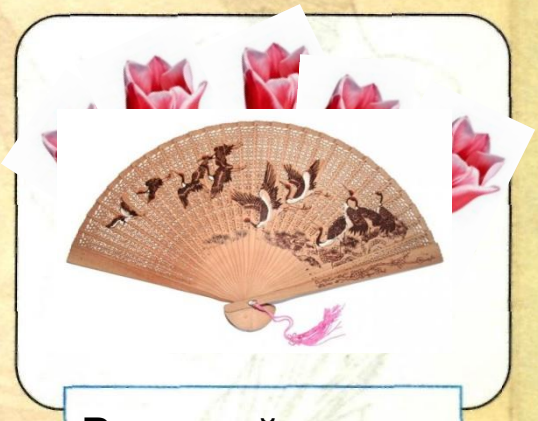

Веерный тюльпан

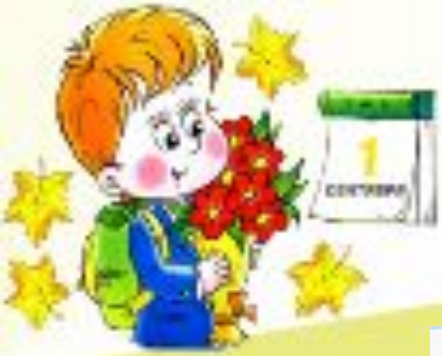

Какая схема выполнена без ошибок

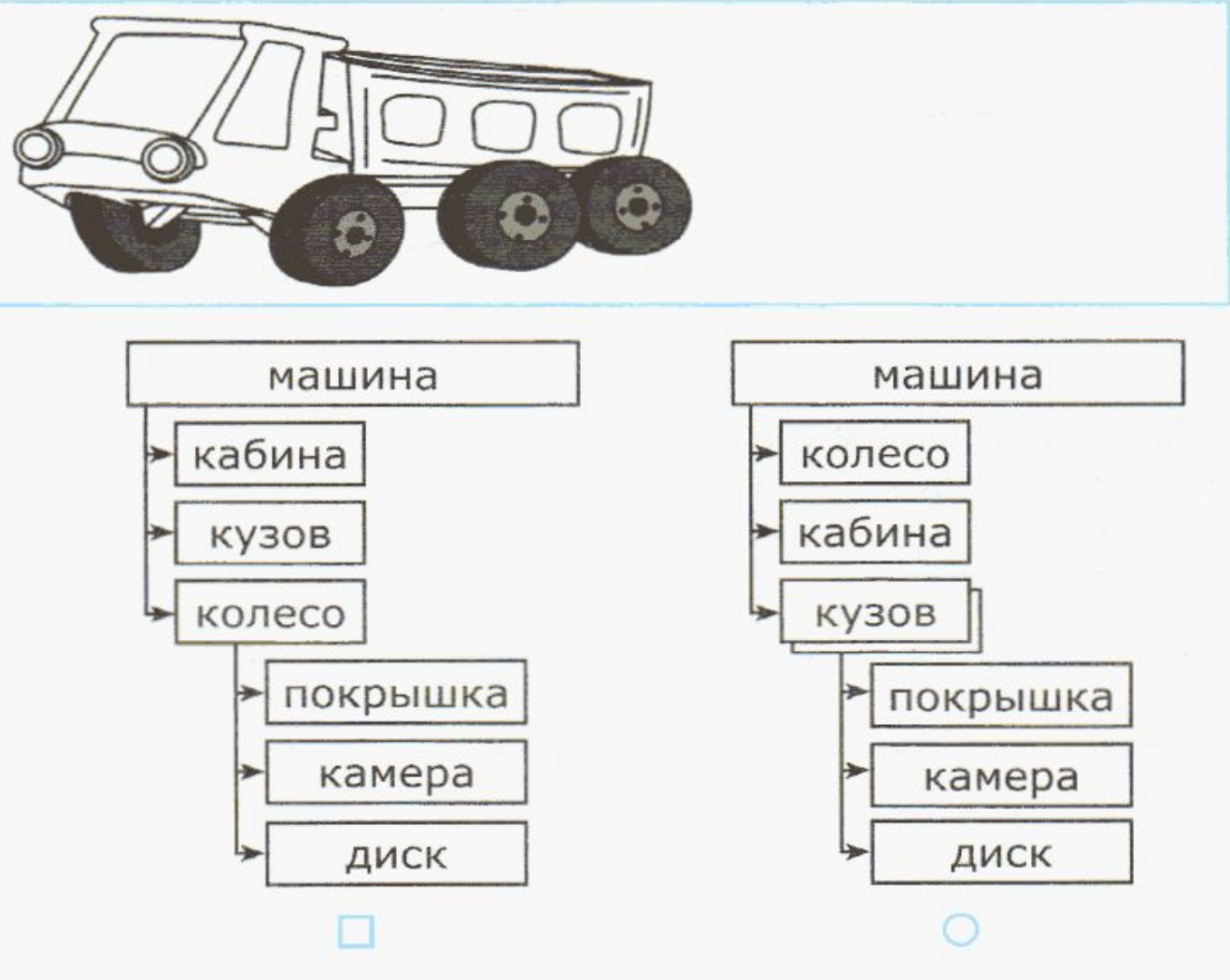

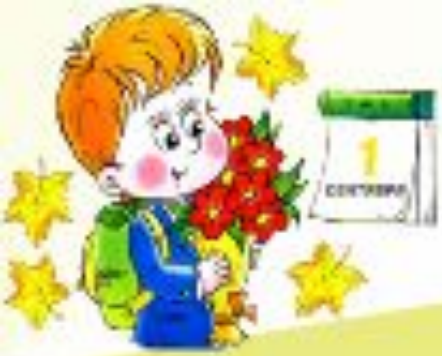

Домашнее задание

5

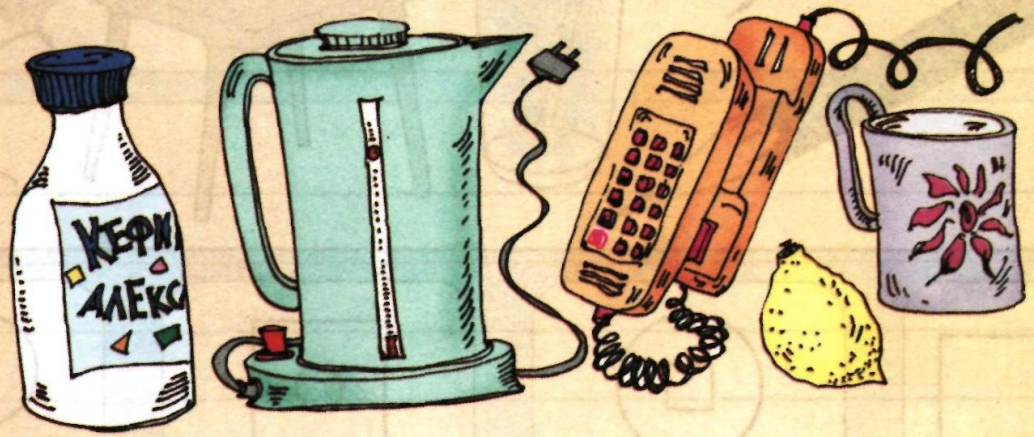

В составе каких предметов и существ есть такие части?
(Запиши как можно больше названий рядом с каждой частью.)
Отметь рисунок, на котором есть все перечисленные части.

КНОПКА _____

КРЫШКА _____

РУЧКА _____

ПРОВОДА _____