Тема урока:

Сортировка и поиск данных в электронных таблицах.

Цели урока:

- ✔ Классифицировать основные способы работы с электронными таблицами.
- ✔ Рассмотреть некоторые дополнительные возможности табличного процессора Excel: сортировка и фильтрация данных.
- ✔ Продемонстрировать возможности электронных таблиц для исследования практических задач.

Гюстав Гийом

«Дорогу осилит
идущий,
а информатику -
мыслящий»

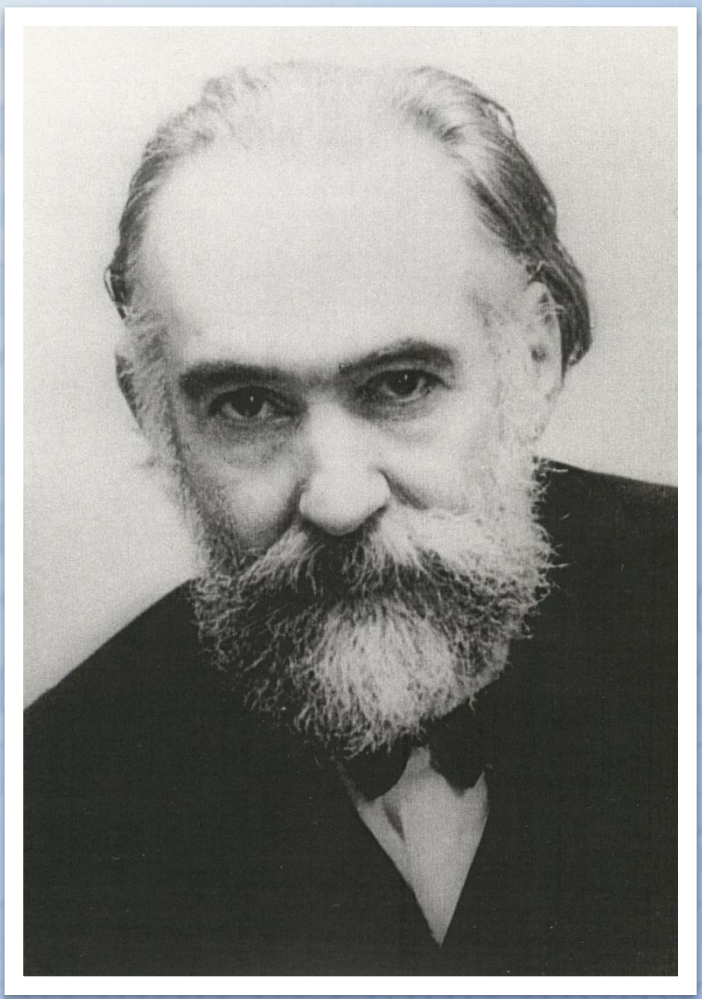

1. СТРОКА

2. СТОЛБЕЦ

3. ДИАГРАММА

4. ОТНОСИТЕЛЬНЫЕ

5. ДИАПАЗОН

6. КОПИРОВАНИЕ

7. АБСОЛЮТНЫЕ

8. РАВНО

9. ЯЧЕЙКА

10. АДРЕС

Тема урока:

Сортировка и поиск данных в электронных таблицах.

Сортировка данных – расположение данных в определенном порядке (по возрастанию или убыванию)

Поиск данных в электронных таблицах можно осуществлять с помощью фильтра

Операторы сравнения

для числовых данных
=, >, <, >=, <=, <>

для текстовых данных
-Равно
-Начинается с …
-Не начинается с …
-Заканчивается на …
-Не заканчивается на …
-Содержит
-Не содержит

фильтры

Простые
(условие поиска для одного поля)

Составные
(несколько условий поиска для различных полей)

Физминутка

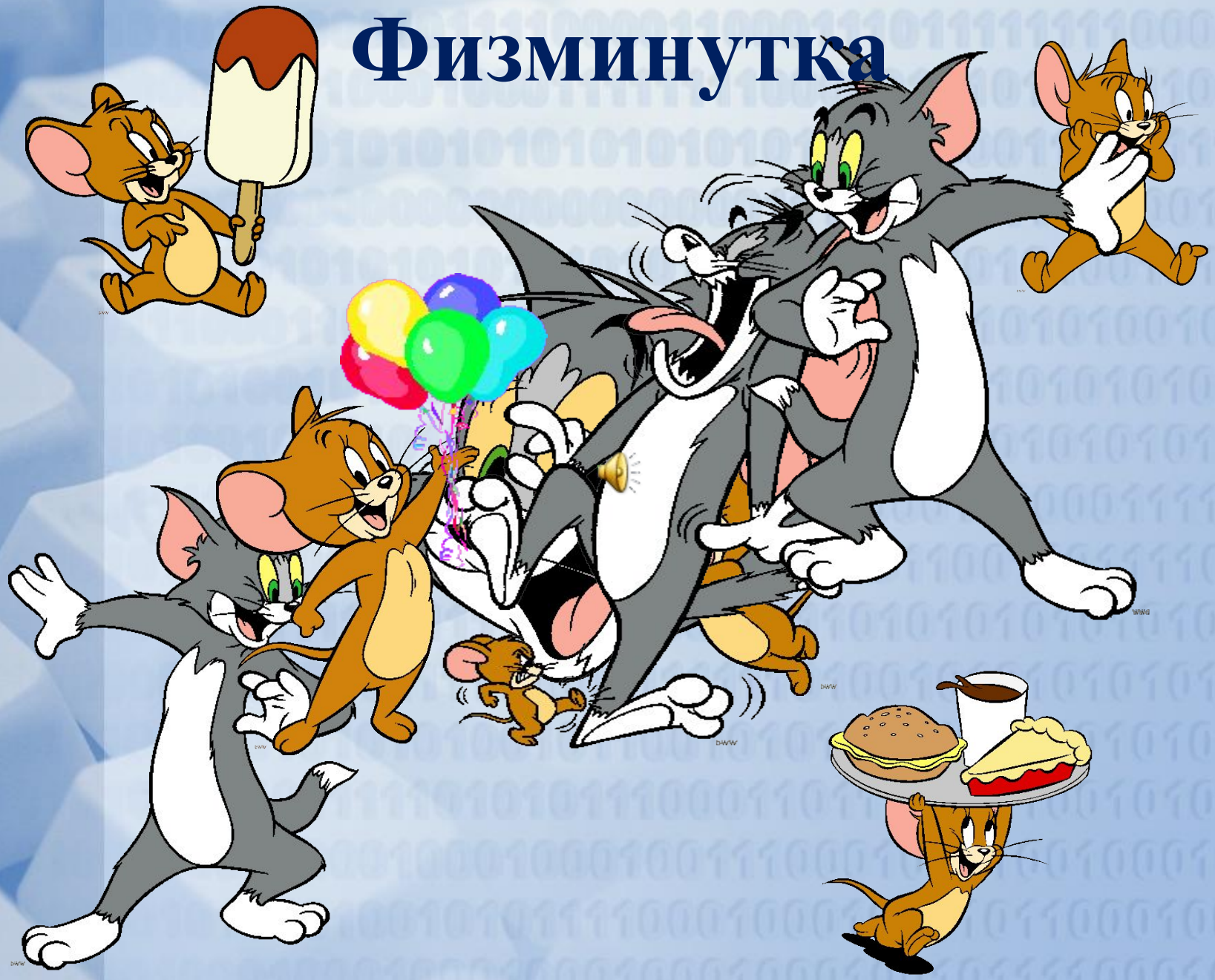

Решение задач ЕГЭ. Задача 1.

А 14. Задана таблица базы данных:

Класс	Фамилия	Год	Месяц	Рост
8А	Андреев	1998	1	162
8Б	Васильев	1997	3	158
8А	Дмитриева	1996	2	155
8Б	Александрова	1999	4	151

Укажите фамилию учащегося, данные о котором появятся в таблице запроса, если задано следующее условие отбора:

(Класс = "8А”) И (Год > 1995) И (Месяц > 1) И (Рост < 160)

1) Андреев
2) Васильев
3) Дмитриева
4) Александрова

Решение задач ЕГЭ. Задача 2.

А 16. В электронной таблице в блок А1:А3 введены последовательно числа 5, 6, 7, 8, а в блок В1: В3 10, 12, 14, 16. Значение ячейки С1 вычисляется по формуле: =А1+В1-А2.

	A	B	C	D
1	5	10	9	
2	6	12		
3	7	14		
4	8	16		

Какое число появится в ячейке С2, если выделить ячейку С1 и маркер + «протянуть» вниз?

1) 12
2) 11
3) 8
4) 7

Решение задач ЕГЭ. Задача 3.

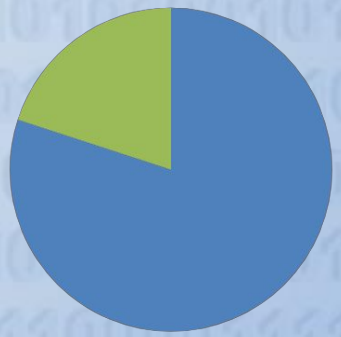

А 17. Дан фрагмент электронной таблицы, по которой построена диаграмма:

	A	B	C	D
1	20	4	10	0
2	15	0	0	1
3	10	1	0	8

Укажите имя столбца таблицы, данные которого отражены на диаграмме.

1) A
2) B
3) C
4) D

Решение задач ЕГЭ. Задача 4.

А 14. Задана таблица базы данных:

Класс	Фамилия	Год	Месяц	Рост
8А	Андреев	1998	1	162
8Б	Васильев	1997	3	158
8А	Дмитриева	1996	2	155
8Б	Александрова	1999	4	151

Какая фамилия появится в таблице запроса, если задано следующее условие отбора:

(Класс = "8Б") И (Месяц >= 3) И (Рост < 158)

1) **Андреев**
2) **Васильев**
3) **Дмитриева**
4) **Александрова**

Решение задач ЕГЭ. Задача 5.

А 16. Дана электронная таблица:

	A	B	C	D
1	2	3	A1+B1=	
2	4	5		
3	1	7		
4				

В ячейку С1 введена запись: А1+В1=. Что будет содержать ячейка С2, если в нее копируется ячейка С1?

1) 9
2) 5
3) А1+В1=
4) А1+В2=

Решение задач ЕГЭ. Задача 6.

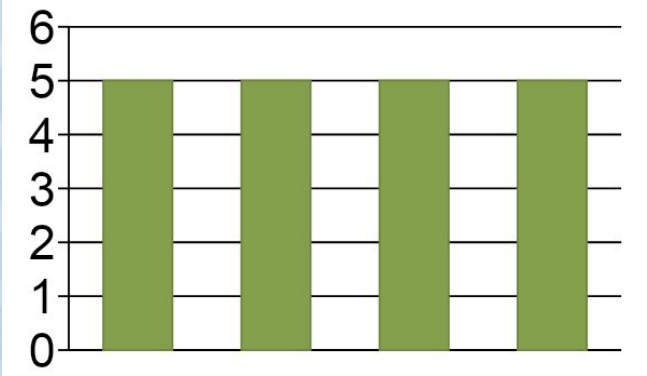

А 17. По данным электронной таблицы построена диаграмма:

	A	B	C	D
1	5	5	20	5
2	15	10	10	5
3	10	15	0	5
4	15	10	10	5

Укажите имя столбца таблицы, данные которого отражены на диаграмме.

1) A
2) B
3) C
4) D

Домашнее задание.

Н.Д. Угринович. Информатика и ИКТ: учебник для 9 класса. П. 3.4.2., практическая работа 3.5.

Задачи из ЕГЭ на карточке.

Спасибо за урок.