Размер предметов

Королёва Ирина Николаевна
учитель начальных классов
МКОУ СОШ №2
г.Нефтекумск

Кто

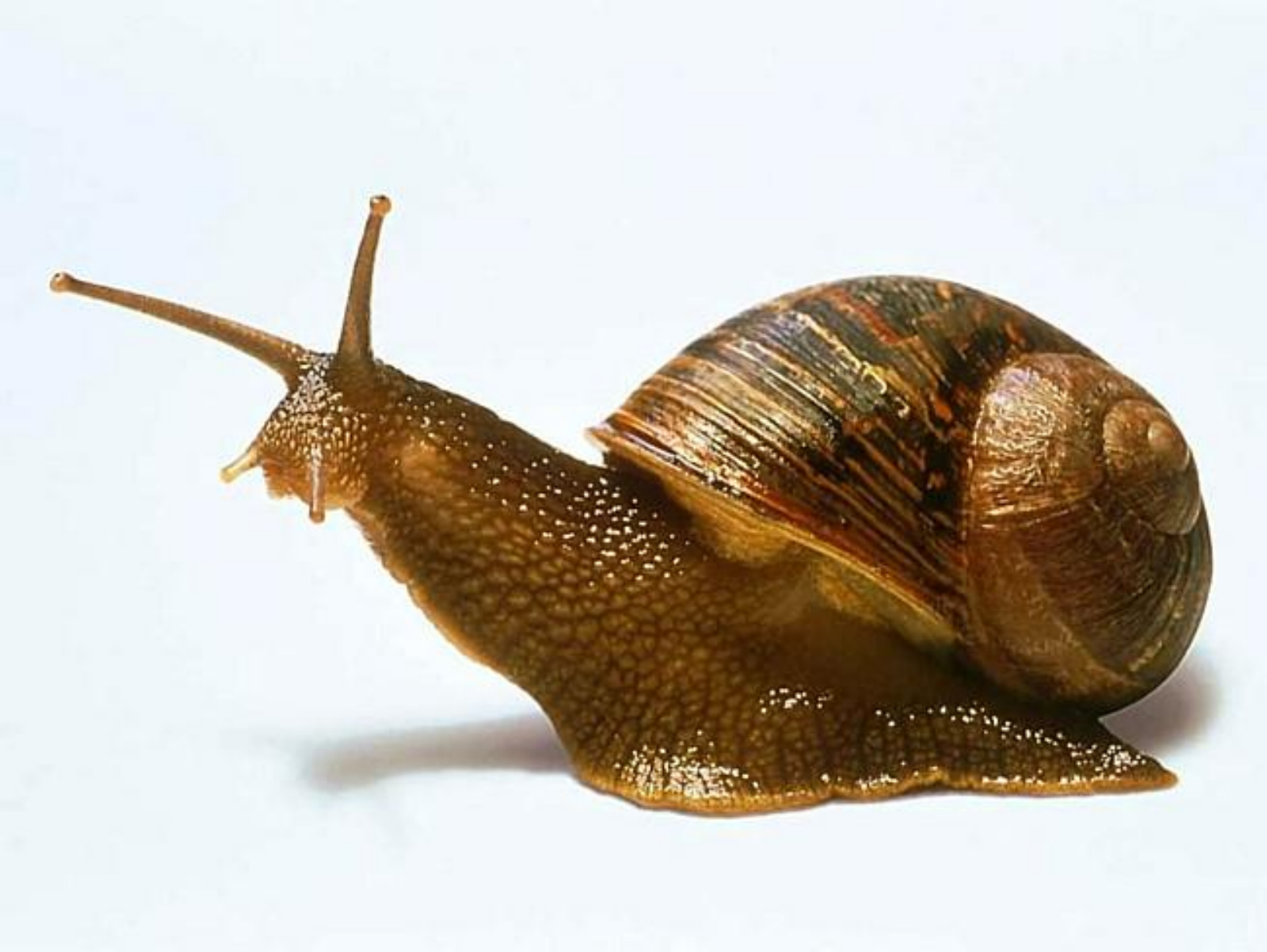

Большой или маленький

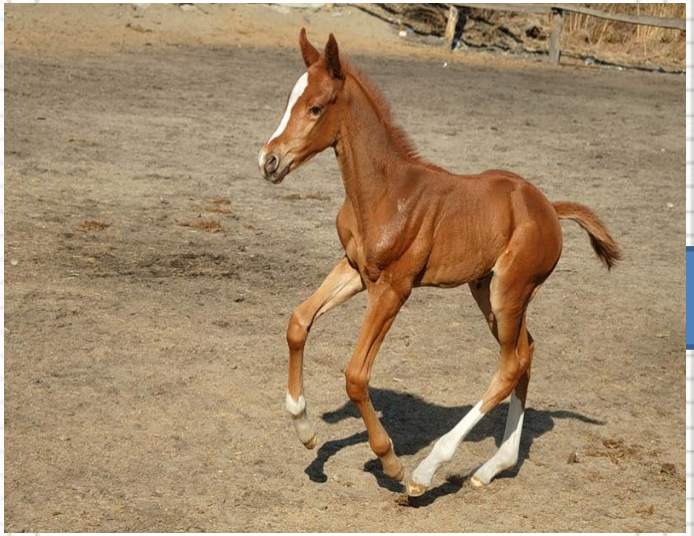

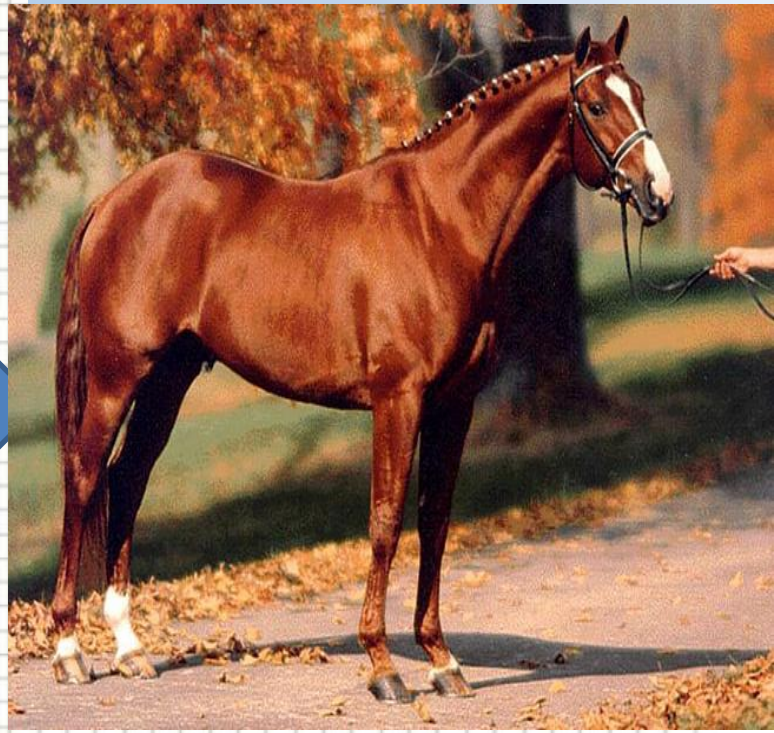

17

Определи размер предметов и животных

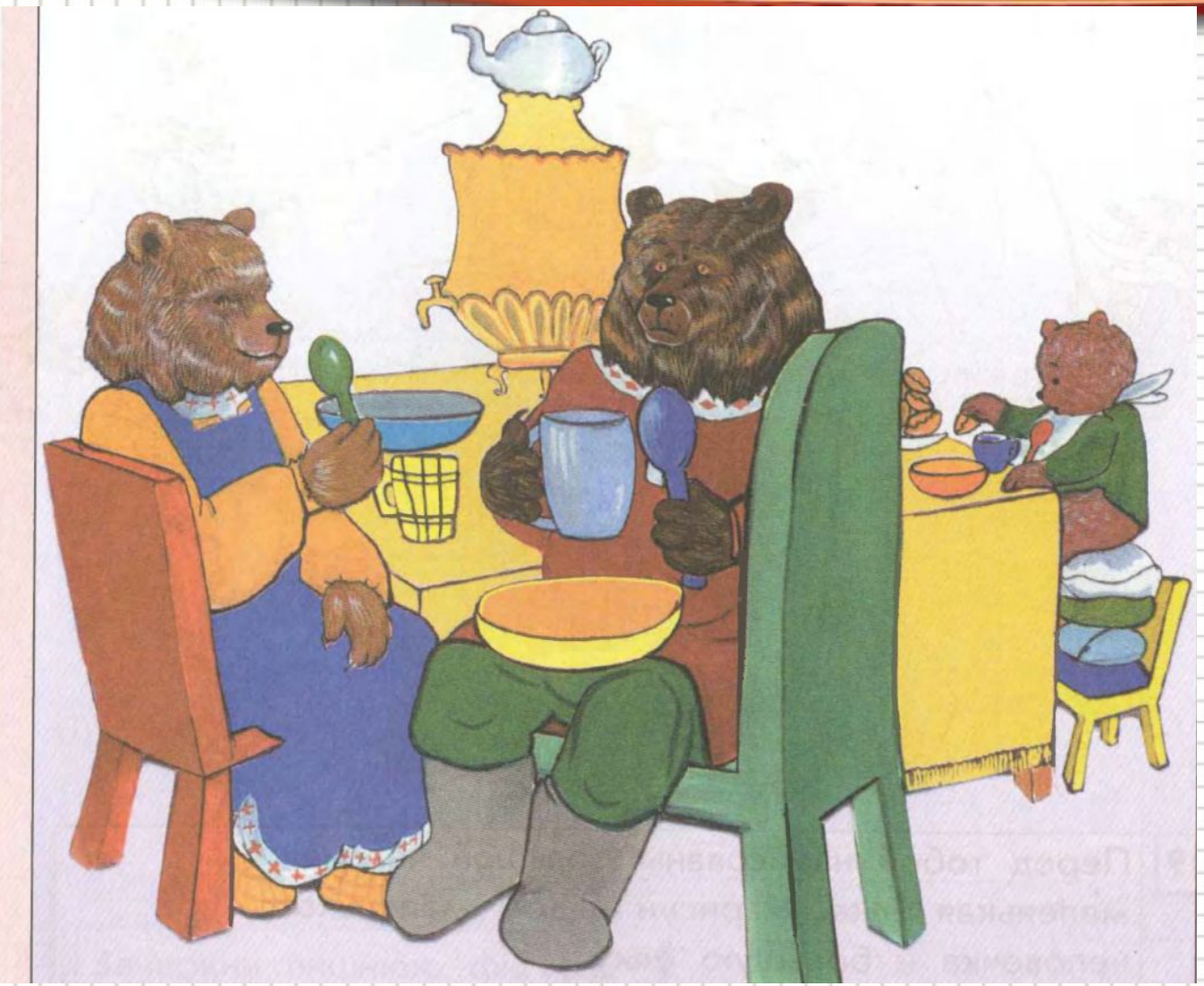

18

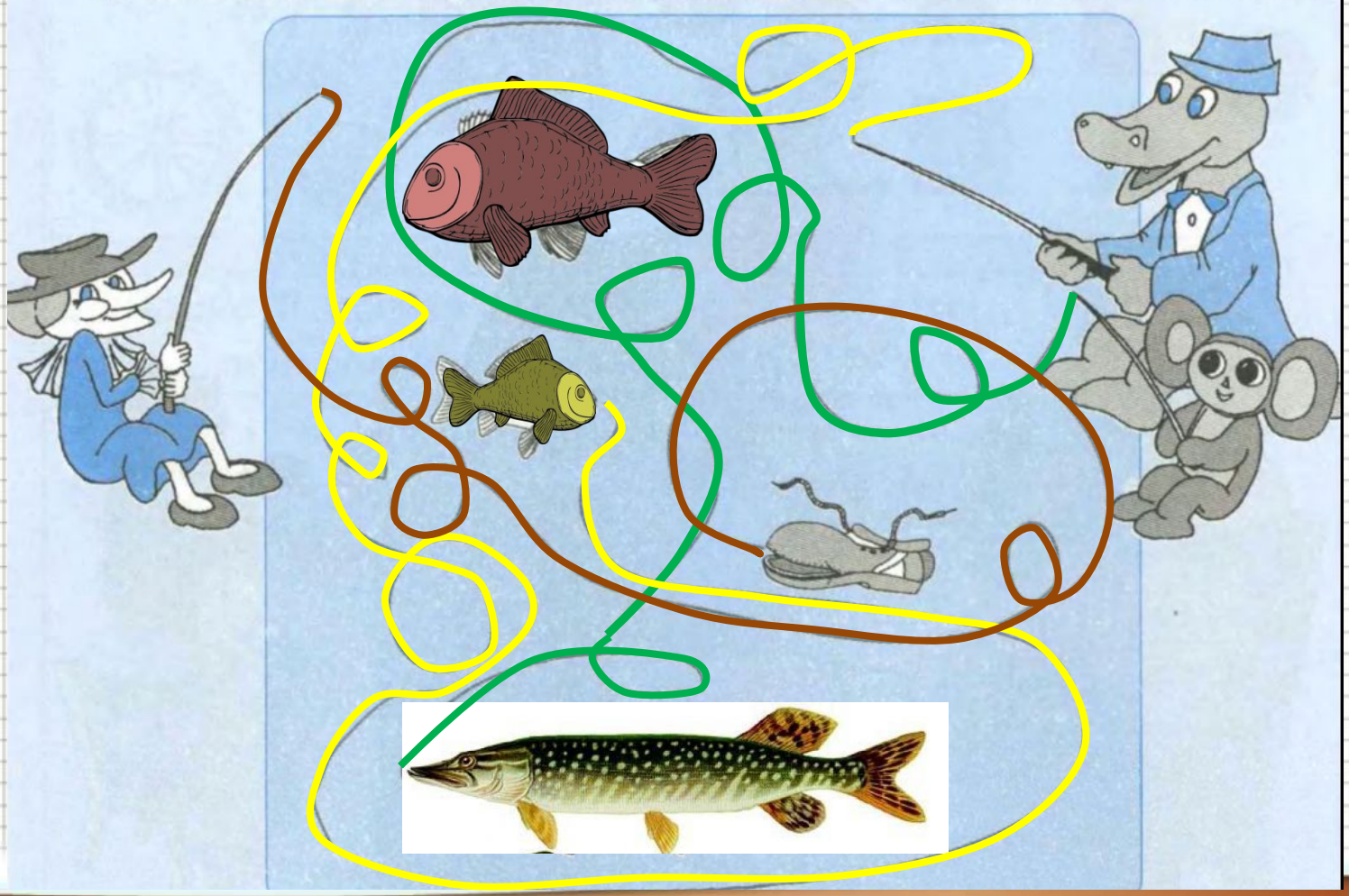

Раскрась большую рыбу зелёным цветом, среднюю – красным, маленькую – жёлтым. Кто кого поймал? Обведи линию таким же цветом.

19 Перед тобой нарисованы большой человек и маленькая ёлка. Нарисуй рядом маленького человечка и большую ёлку.

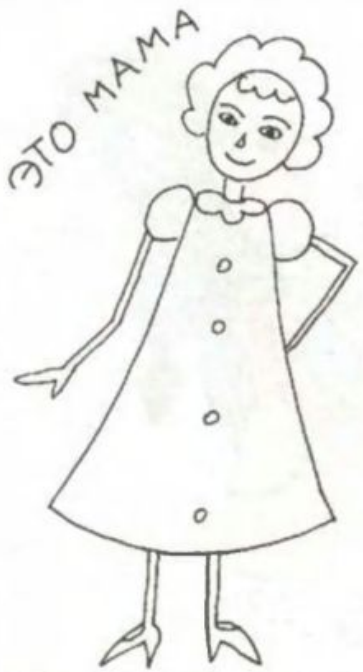

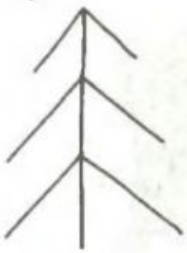

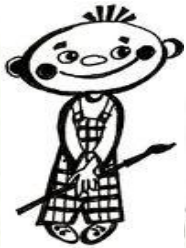

ТО Я

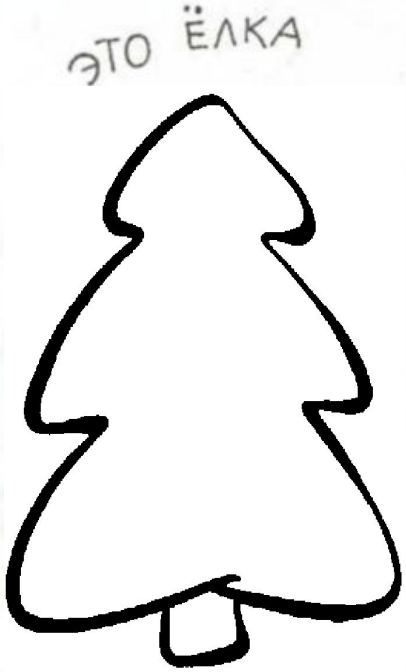

Физминут

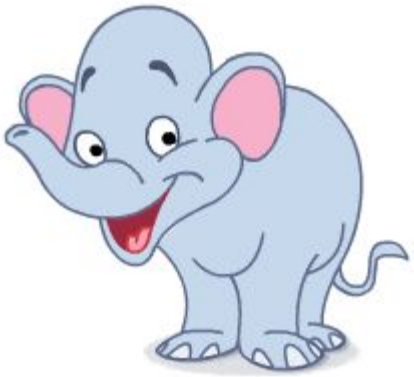

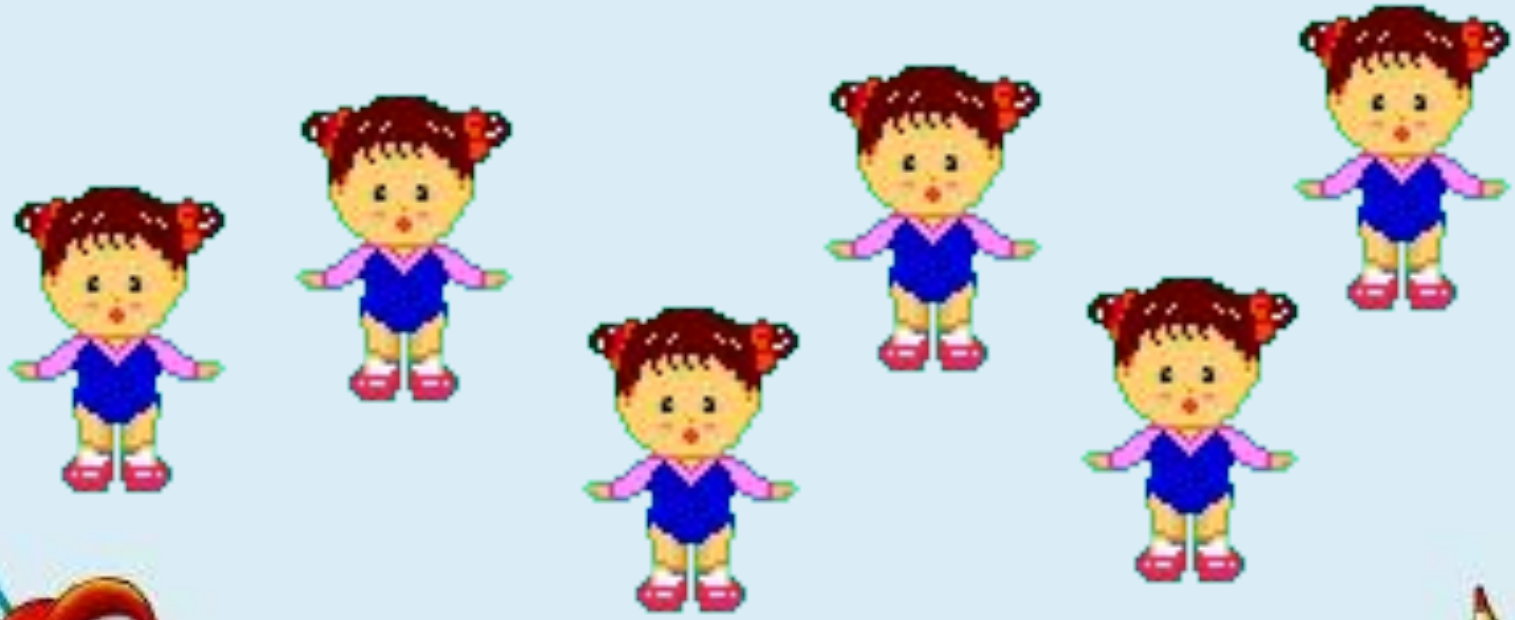

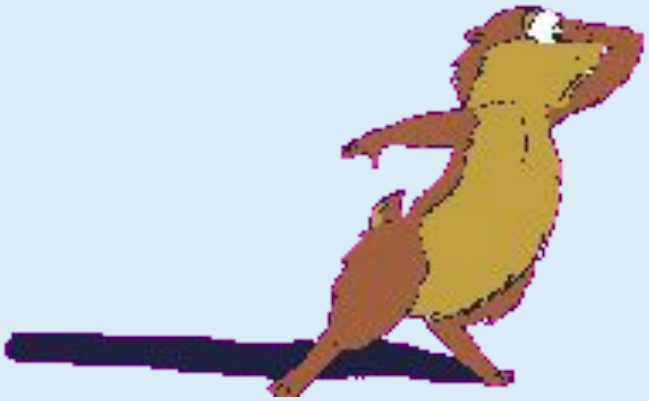

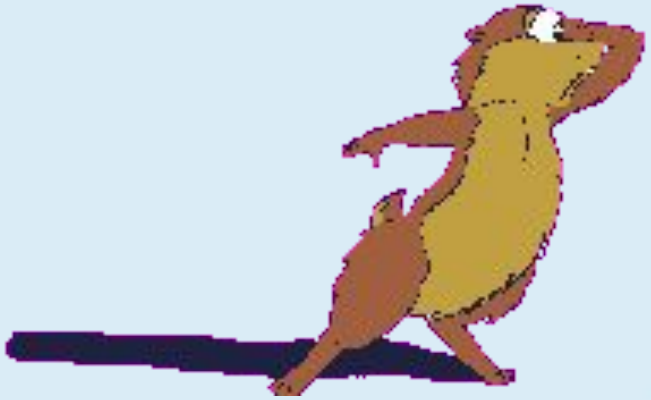

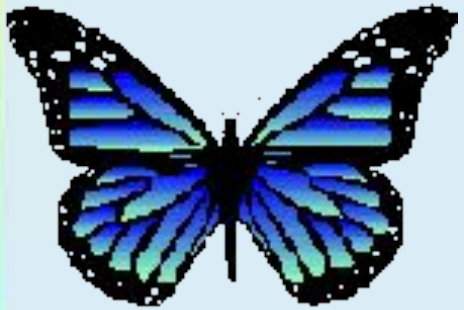
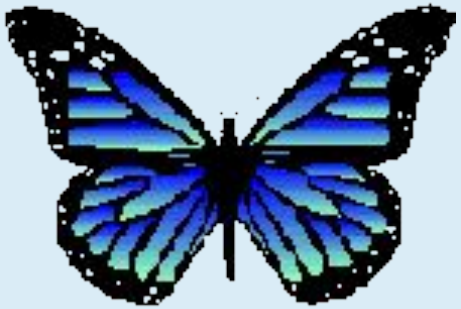
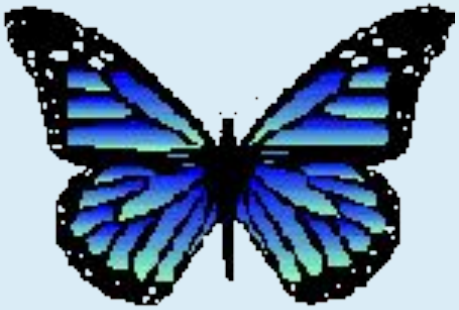
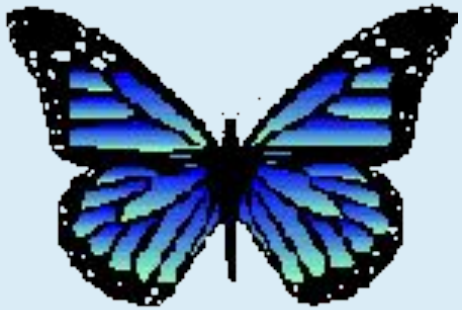
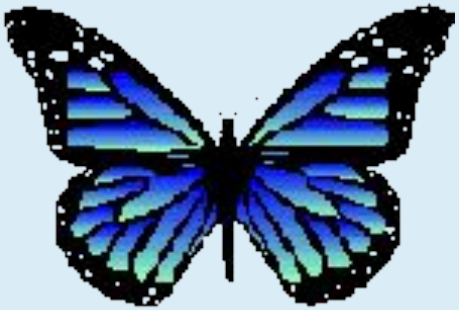

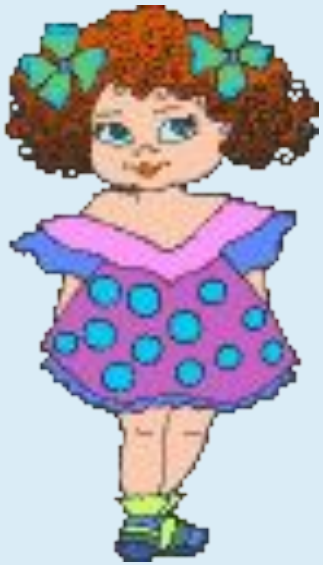

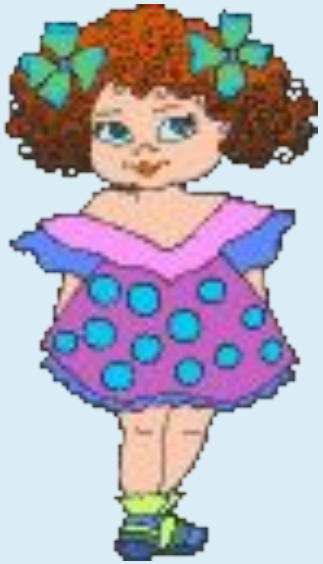

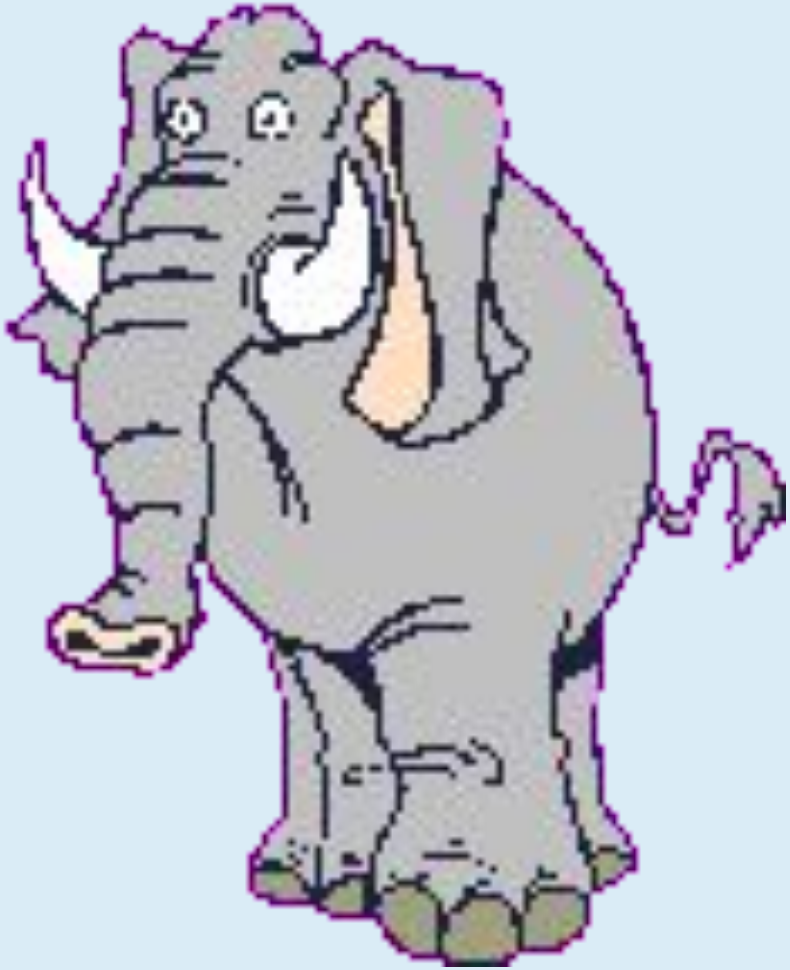

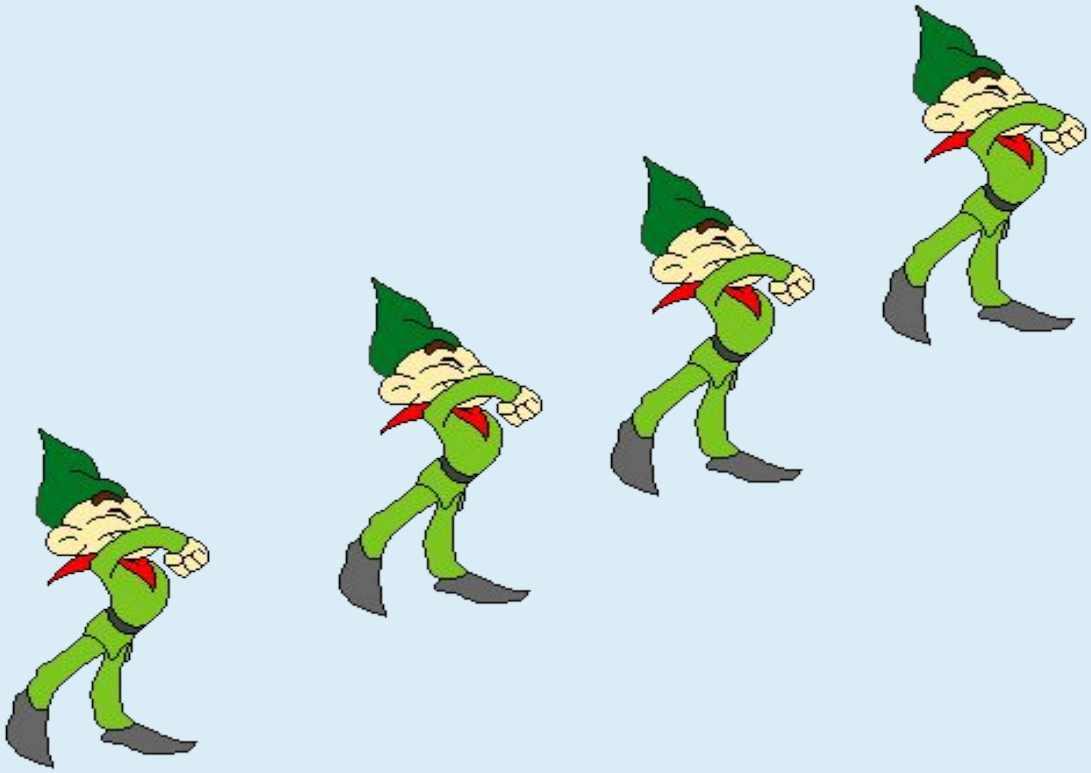

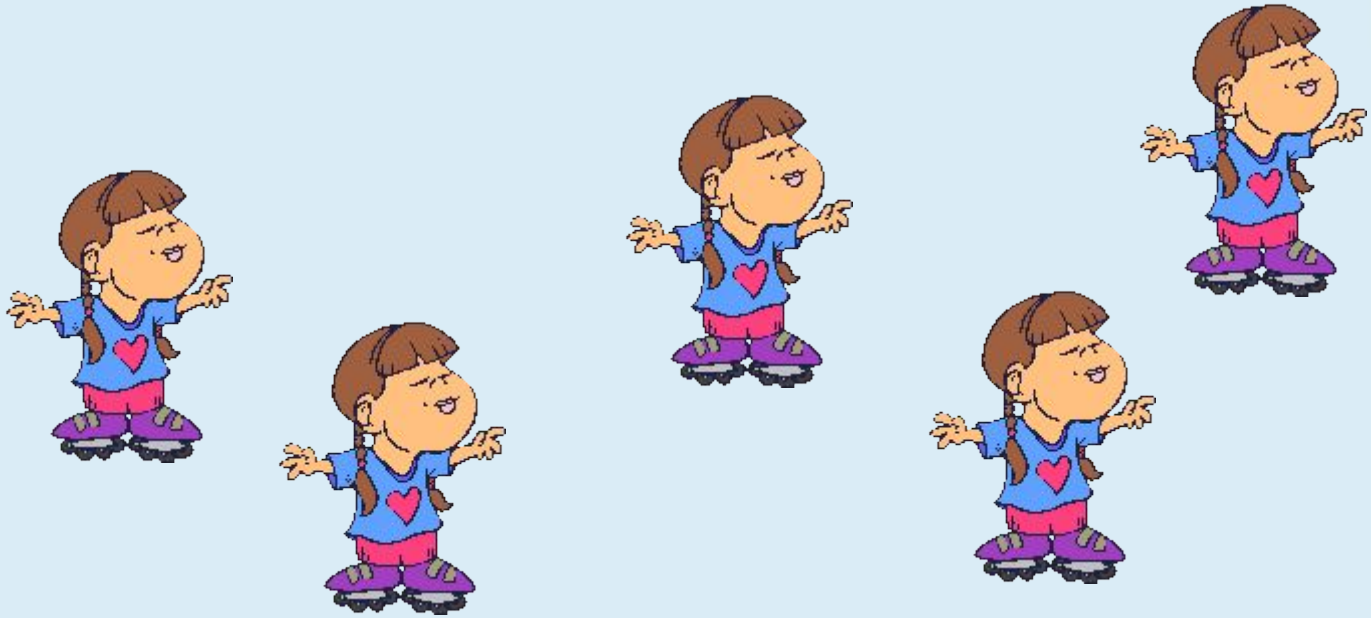

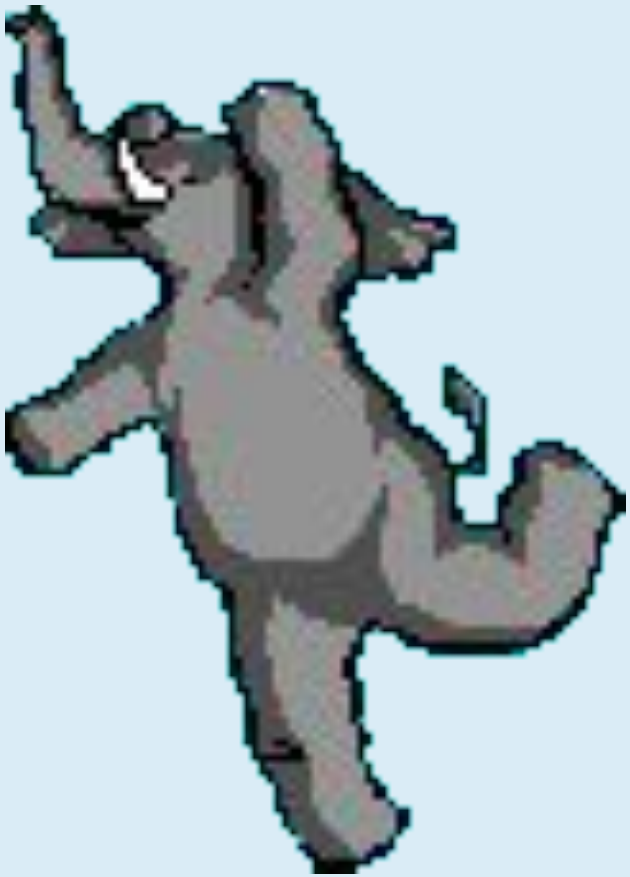

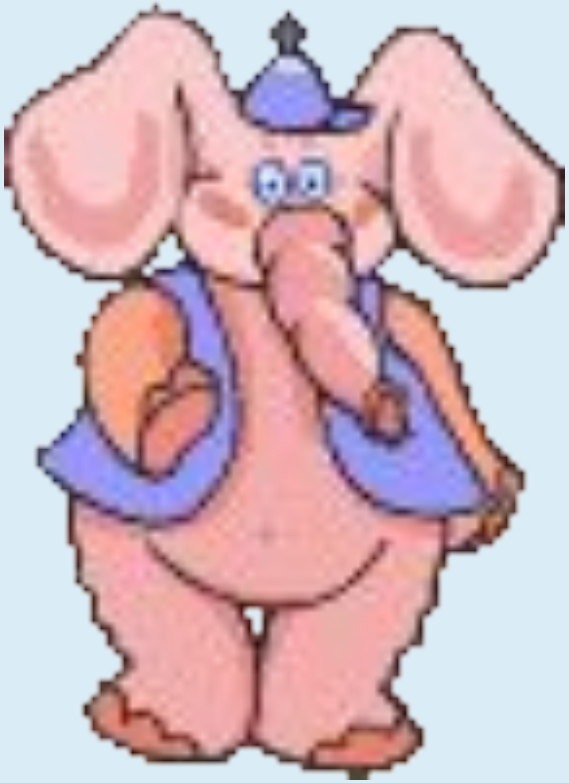

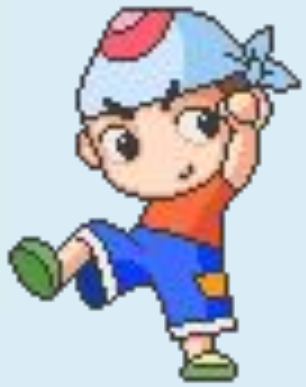
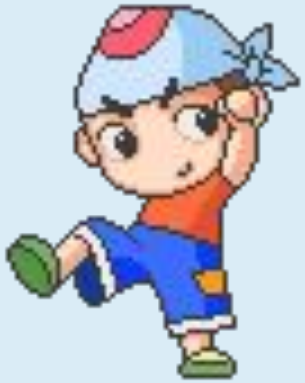
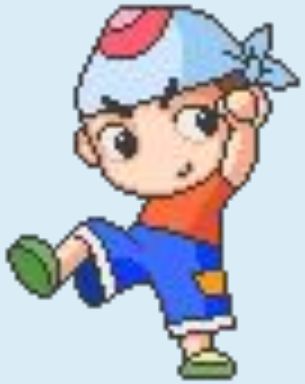
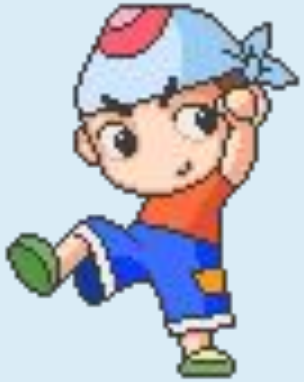
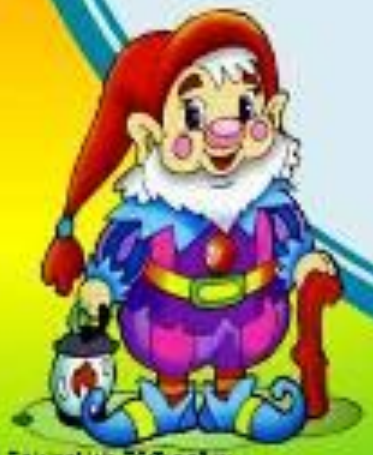
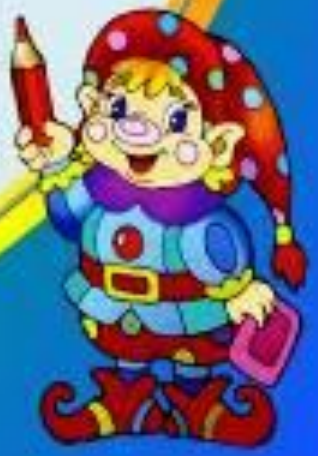

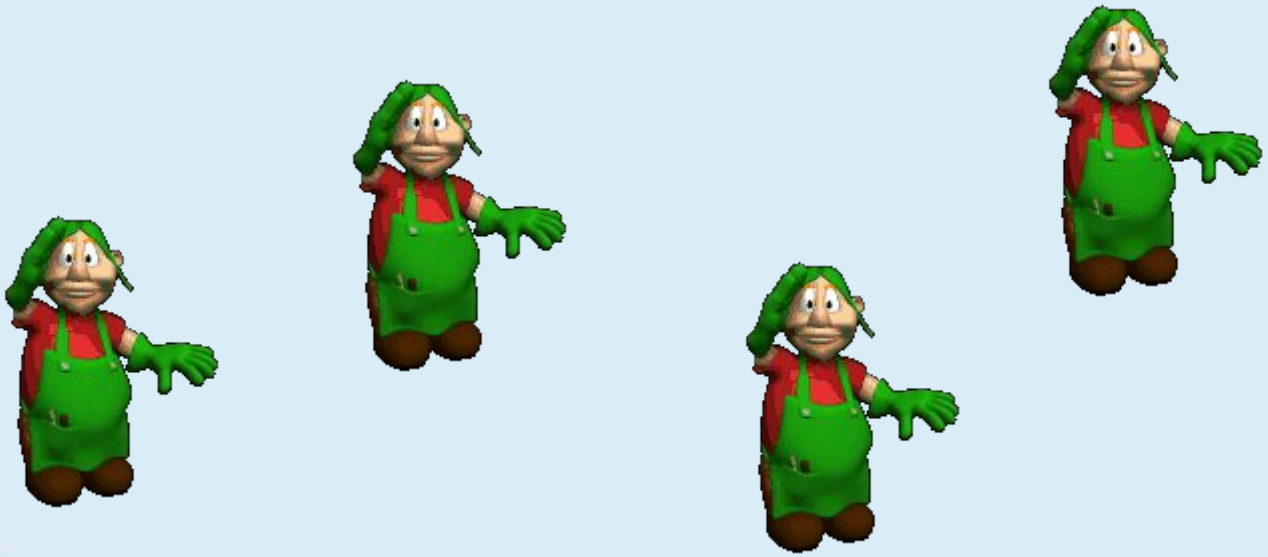

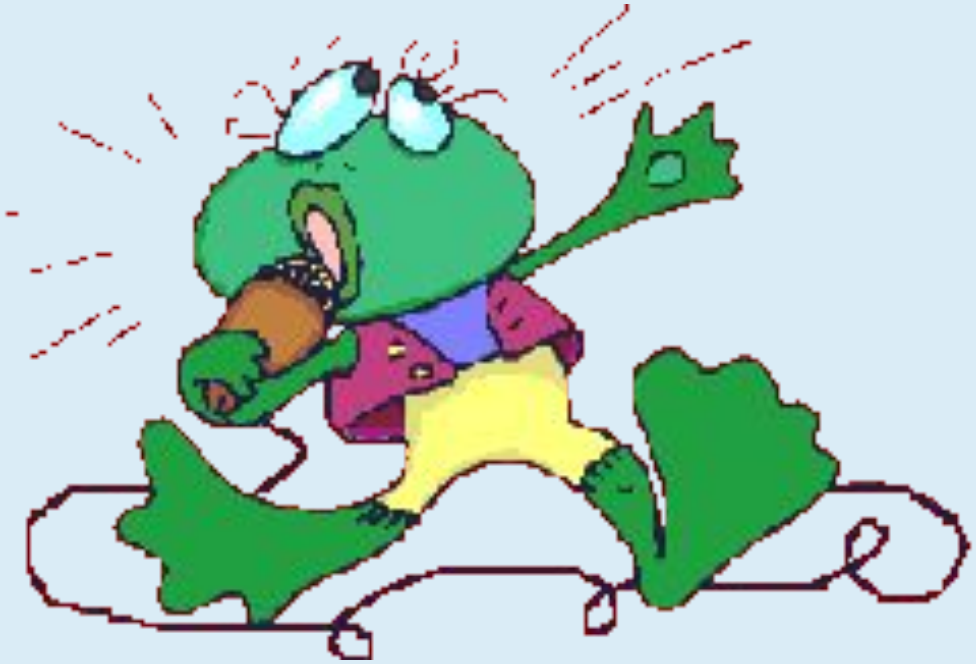

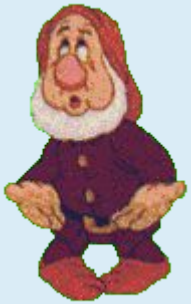

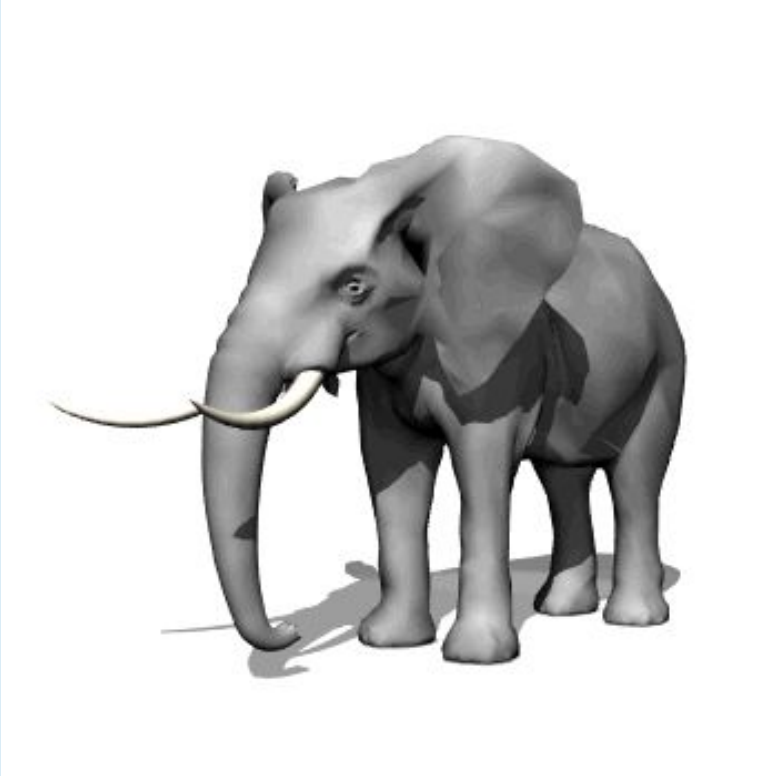

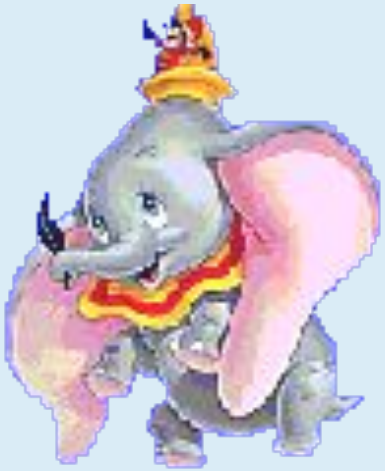

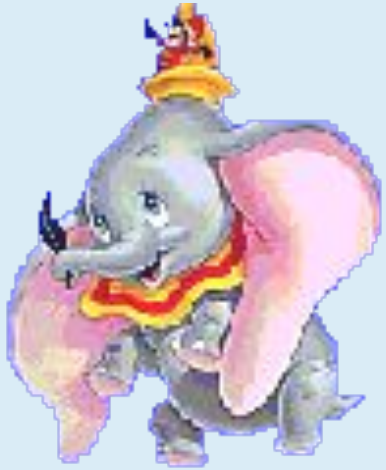

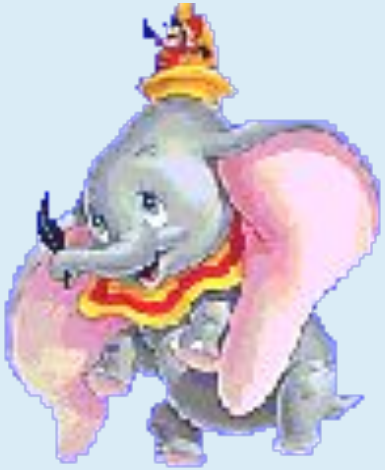

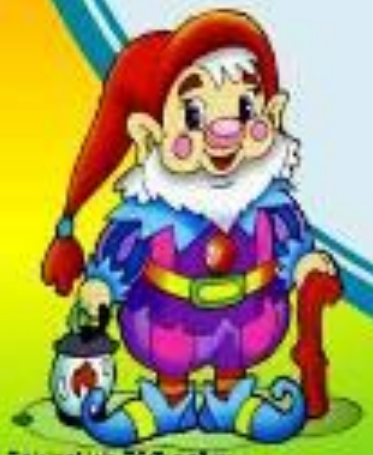

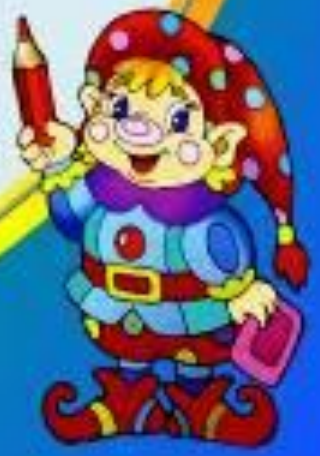

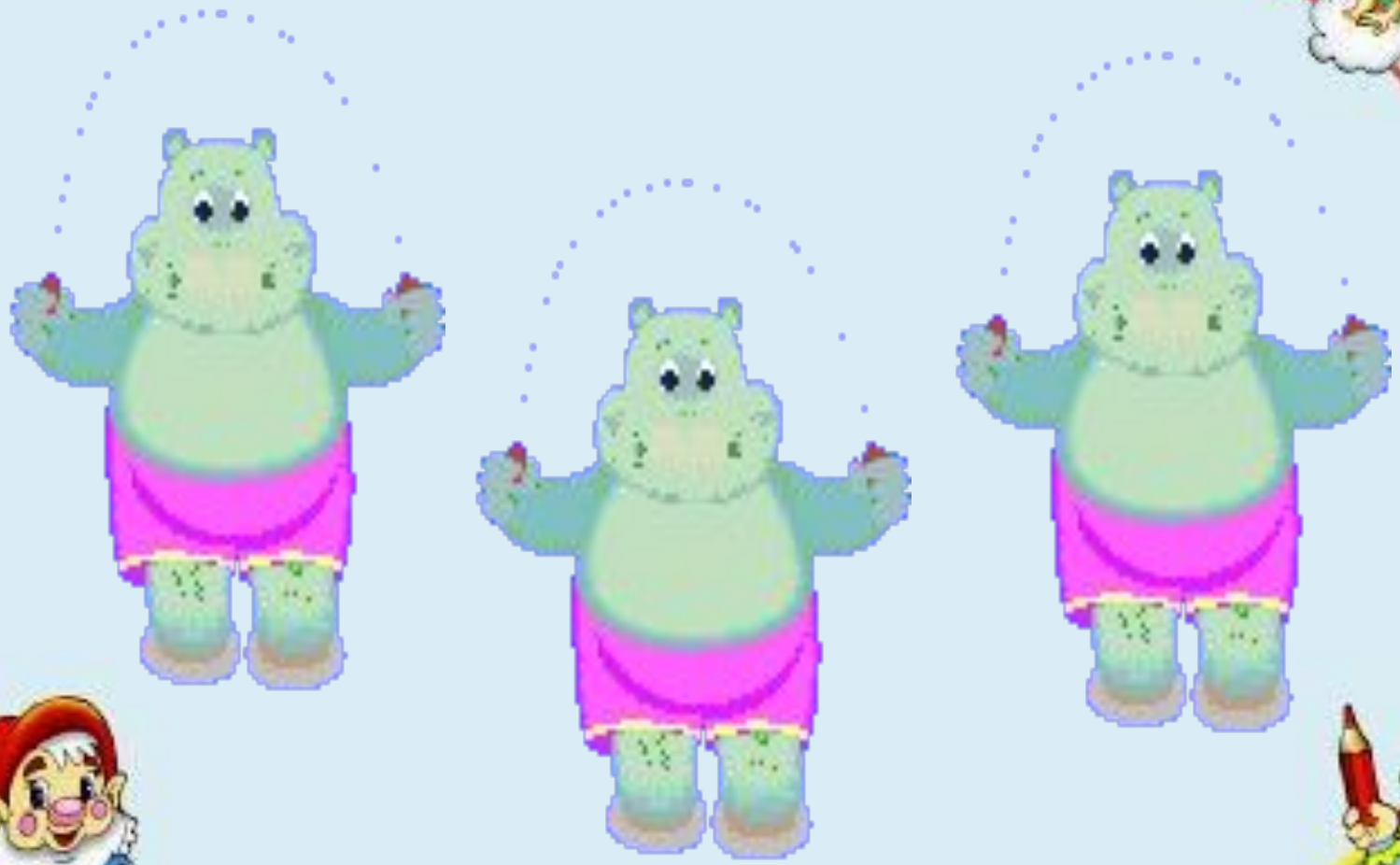

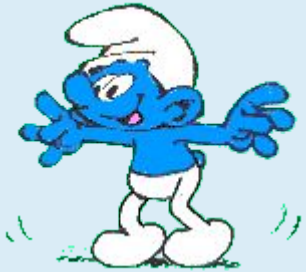
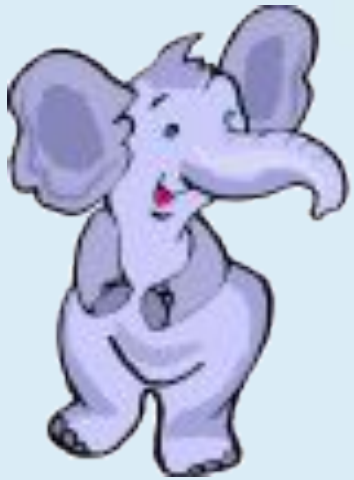
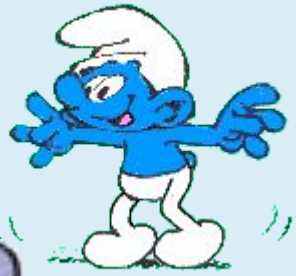
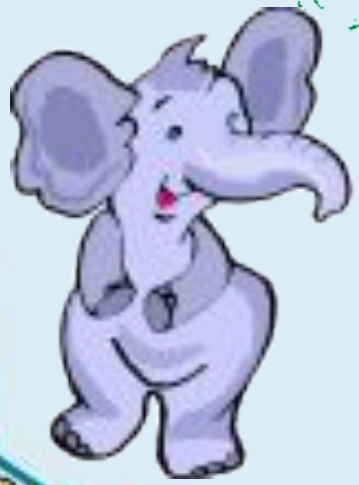
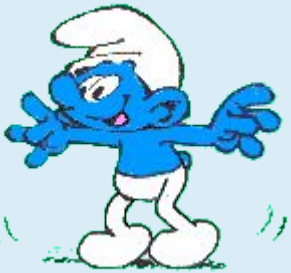

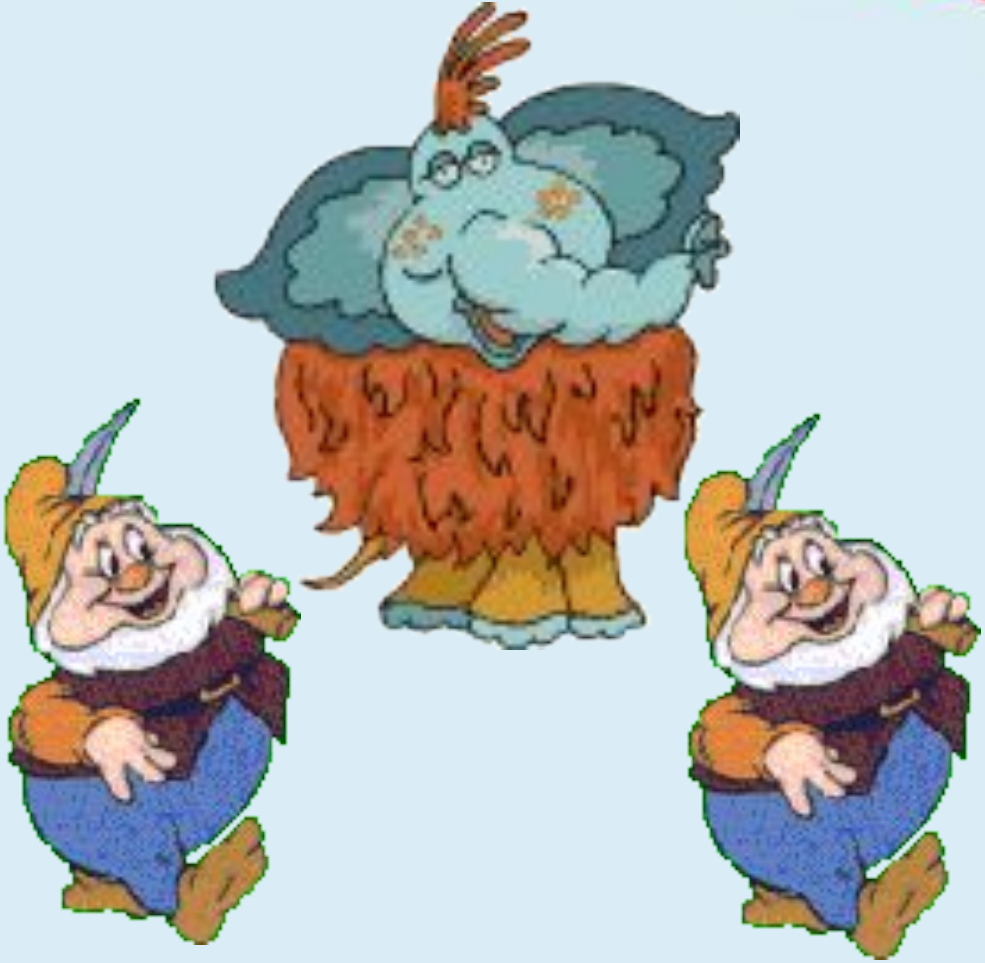

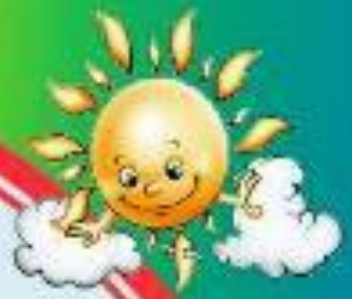

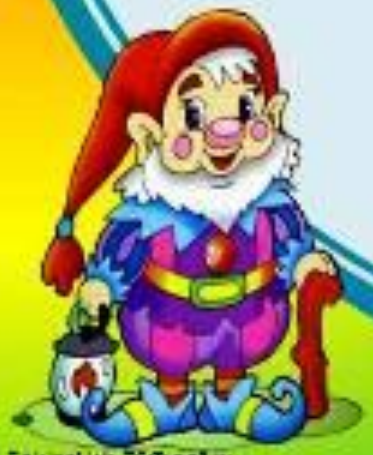

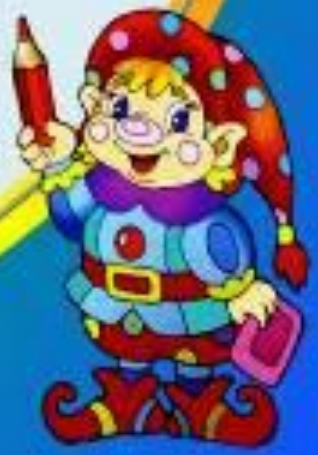

Молодцы!

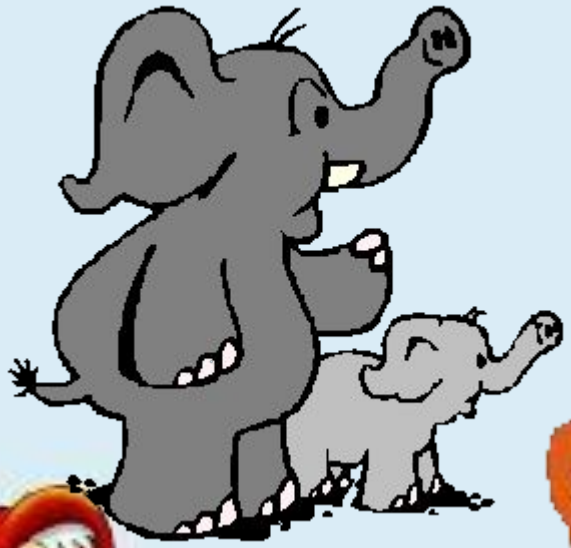

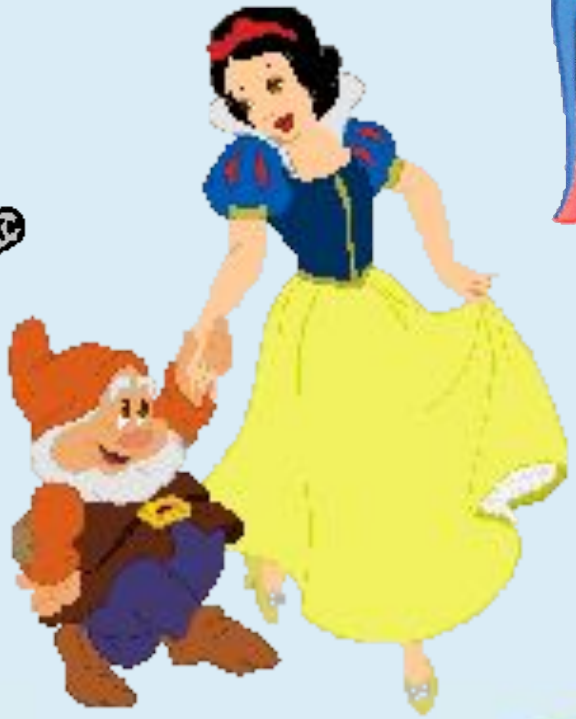

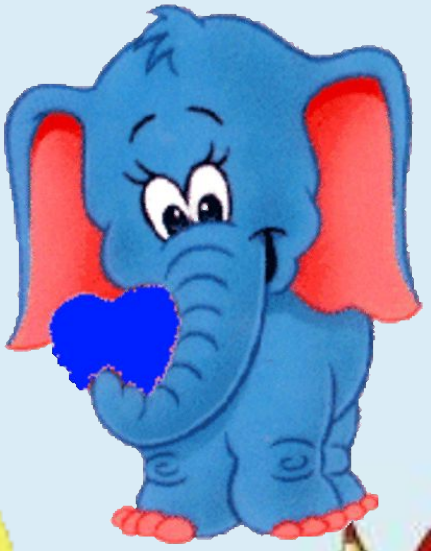

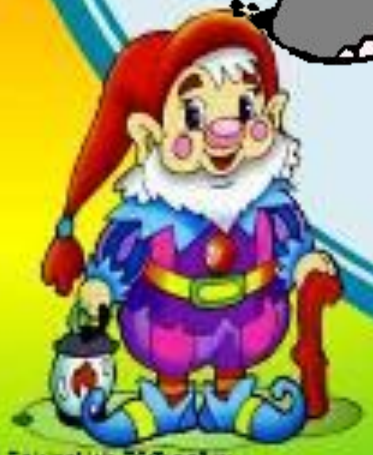

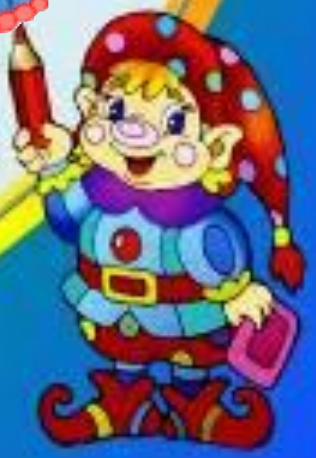

20

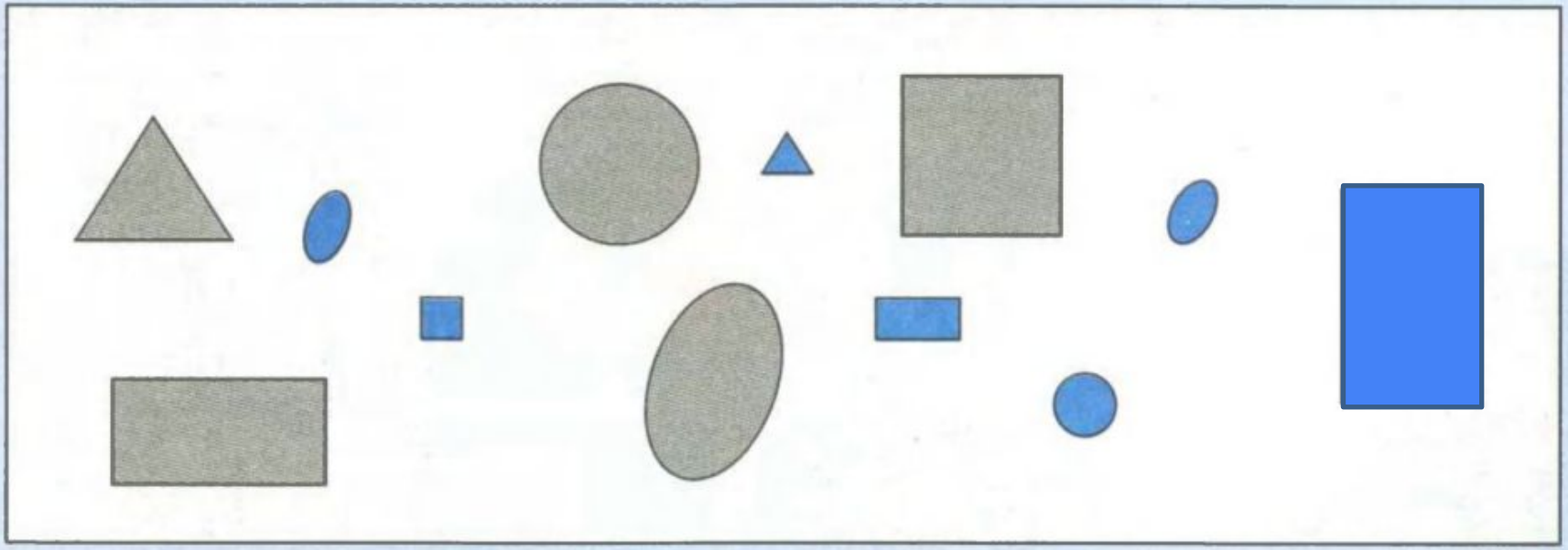

Раскрась прямоугольник правильным цветом.

21 Дорисуй ряды. Все маленькие предметы раскрась зелёным цветом, а большие – жёлтым.

а)

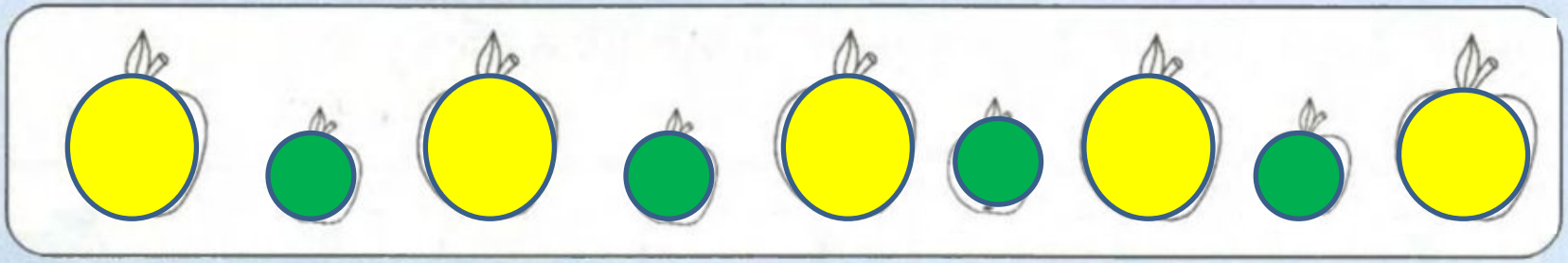

б)

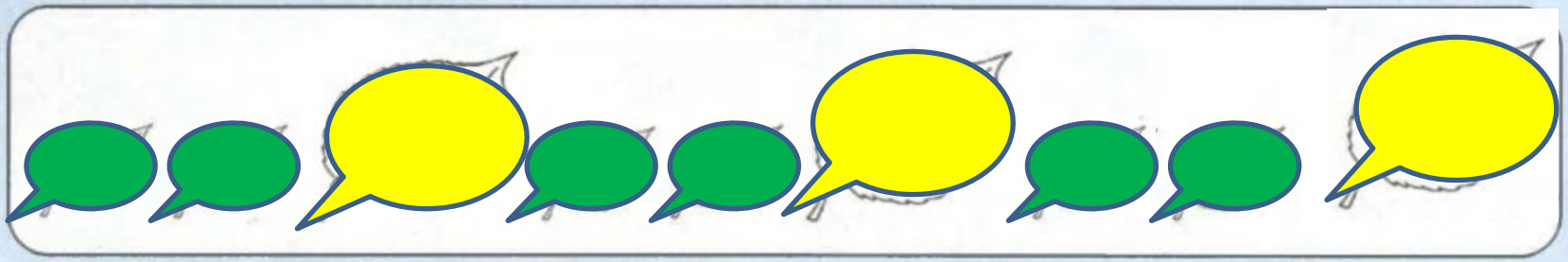

22 Зачеркни лишнюю фигуру.

а)

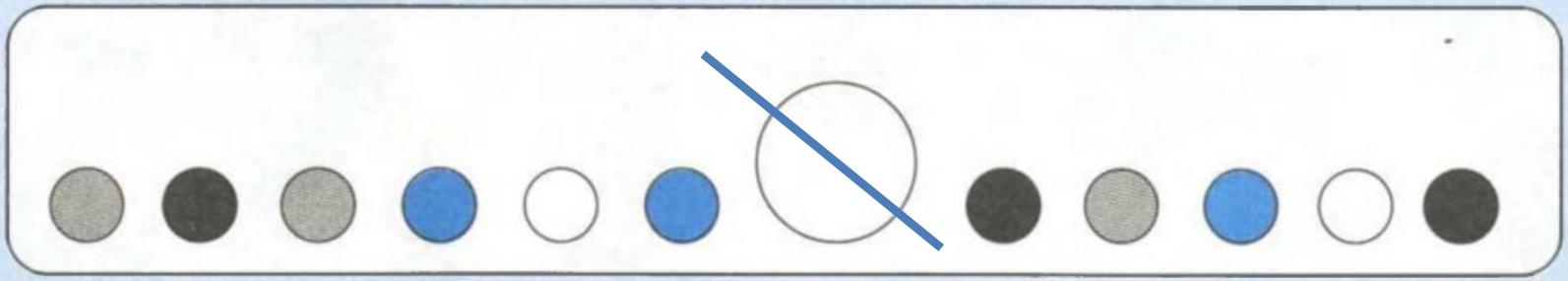

* б)

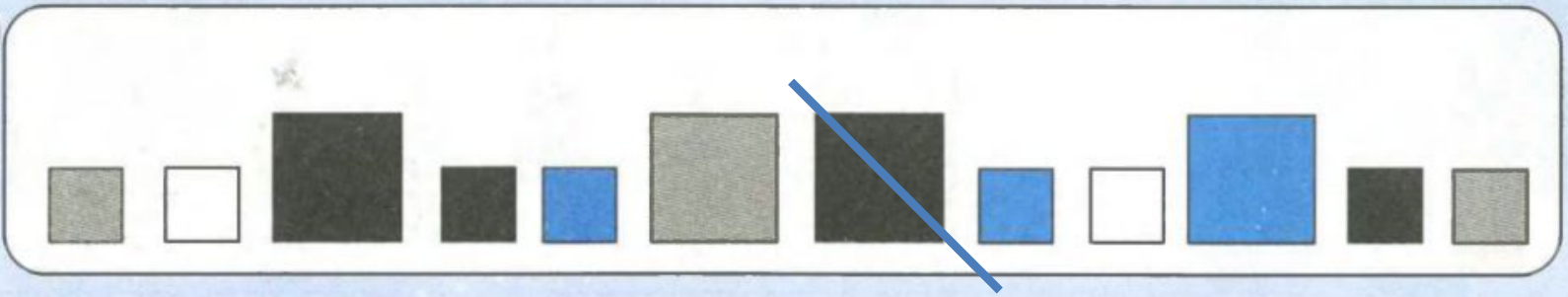

23

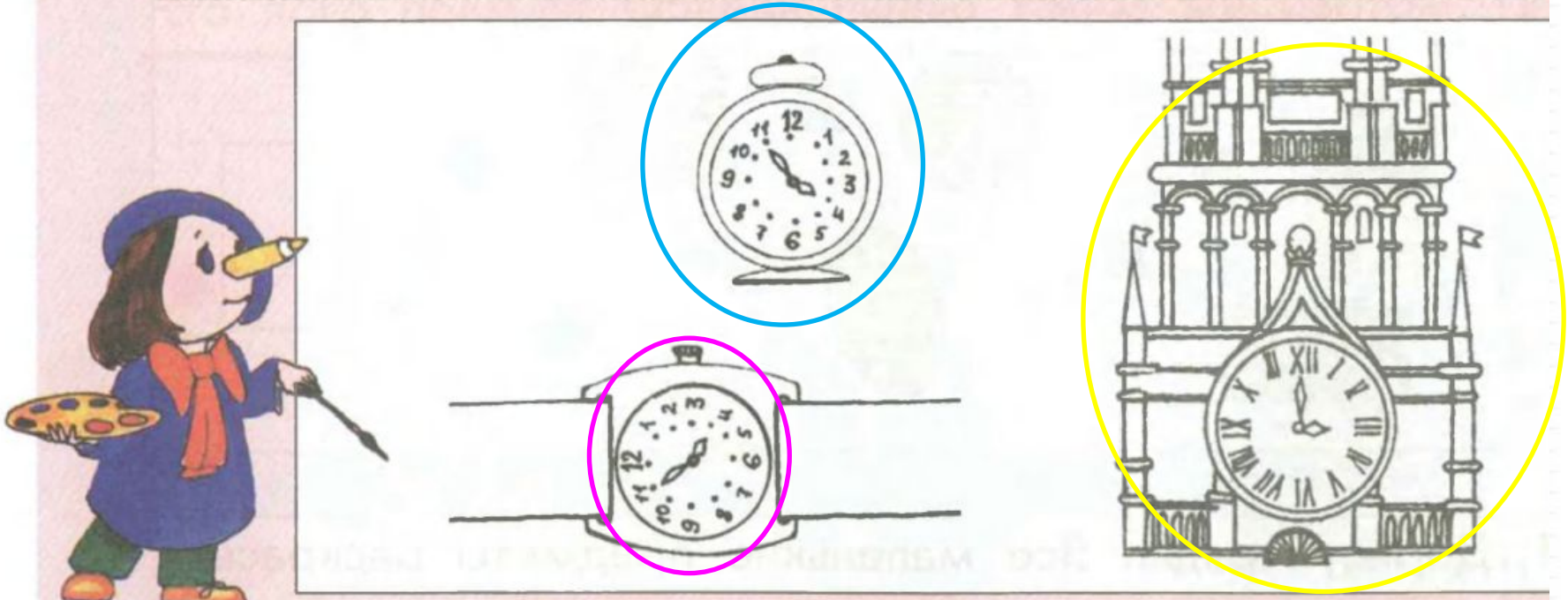

Раскрась большие часы жёлтым цветом, средние – голубым, маленькие – розовым.

Петя выше Коли, а Коля выше Толи. Кто ниже всех?

Петя

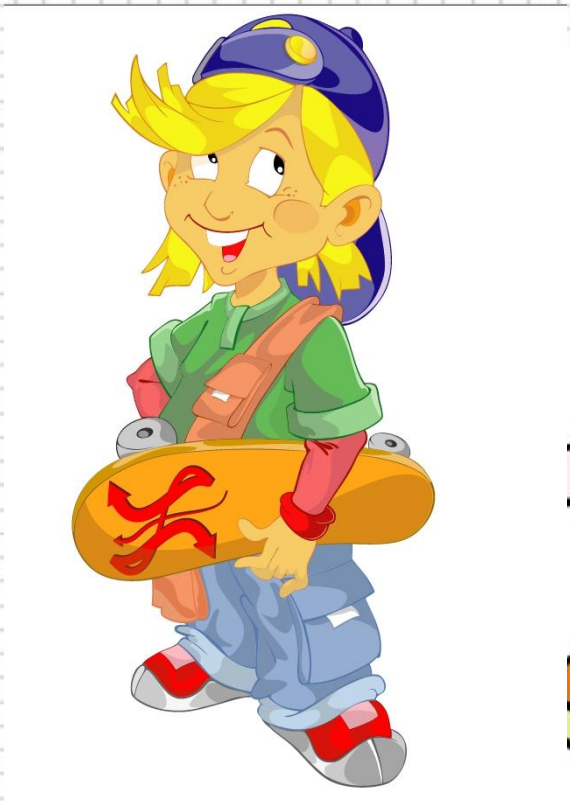

Коля

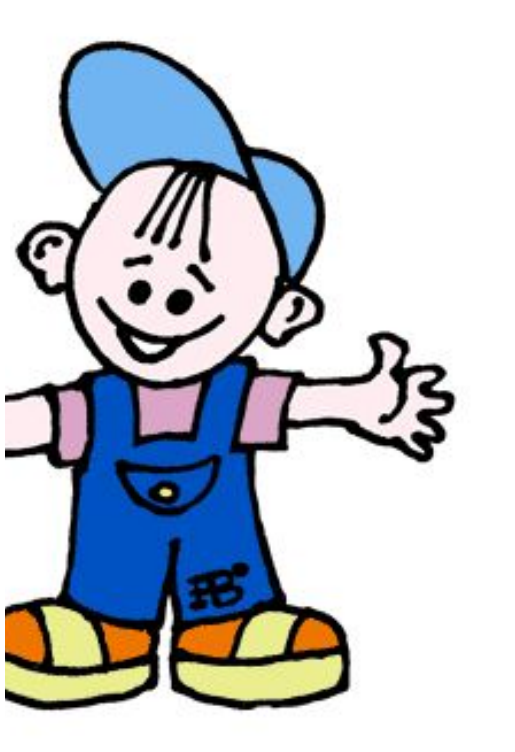

Толя

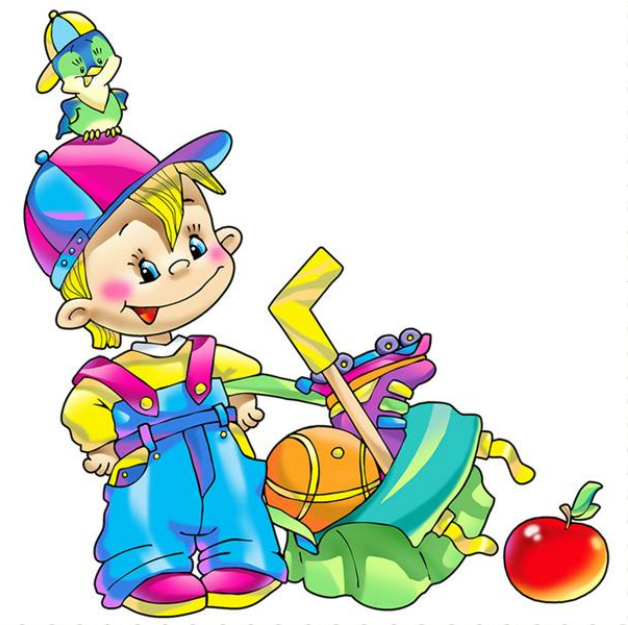

Кастрюля меньше кофейника, кофейник меньше чайника.
Что самое большое?

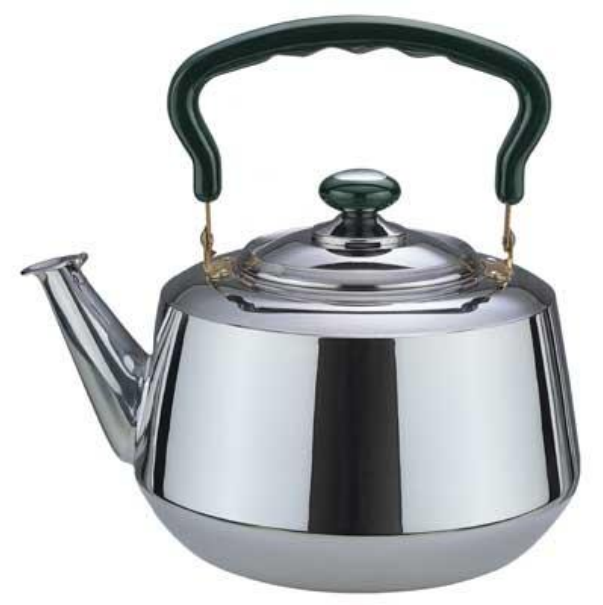

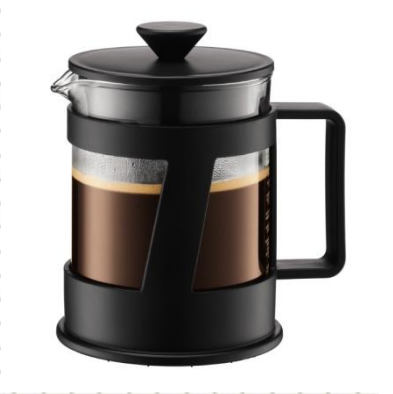

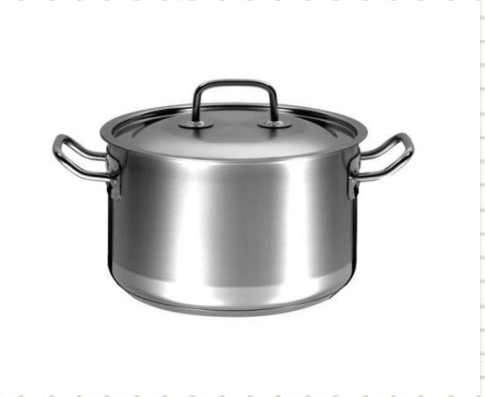

24

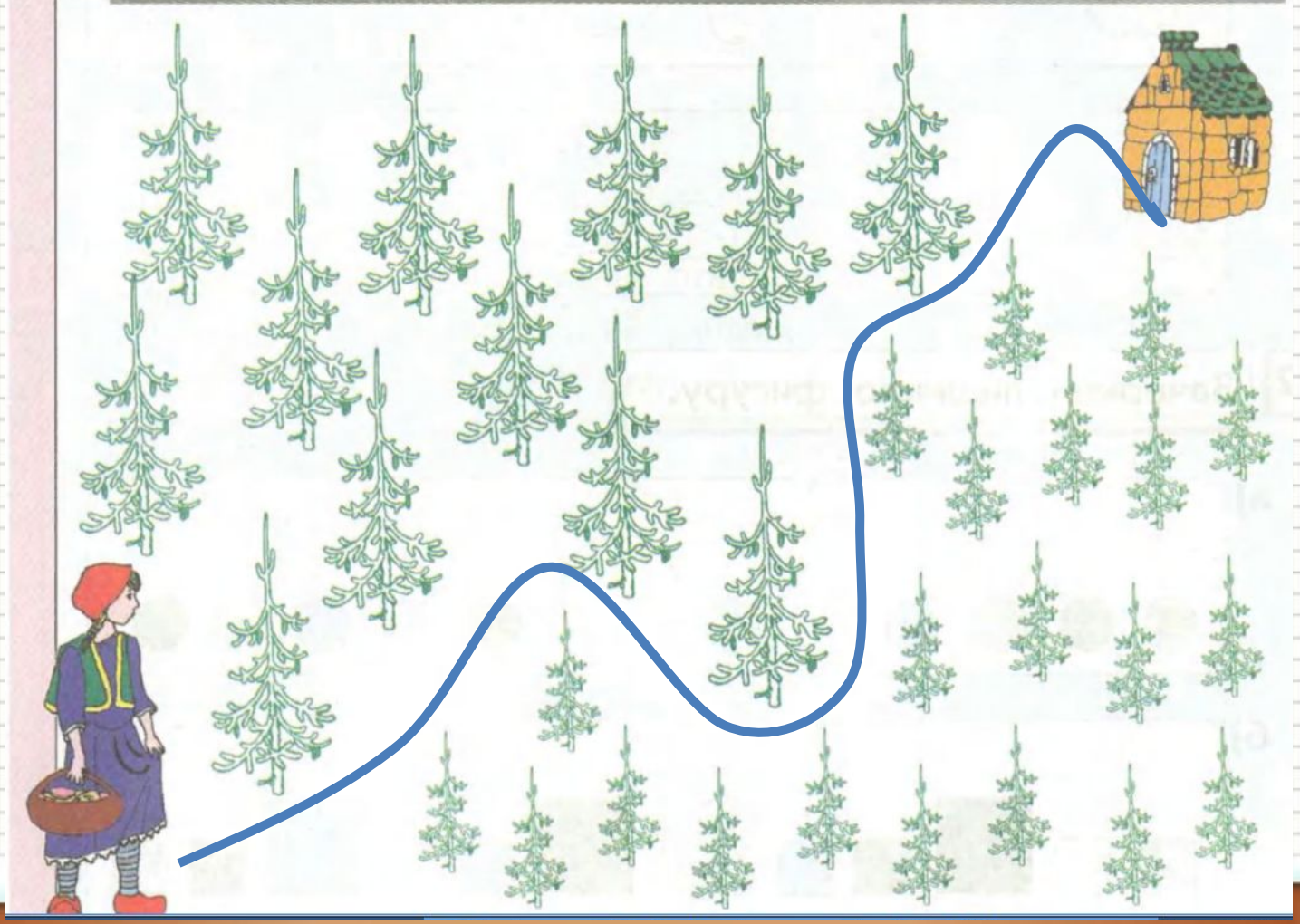

Проведи дорожку от Красной Шапочки к домику бабушки так, чтобы она отделила большой лес от маленького.