# ВЫРАСТИ ДЕРЕВО

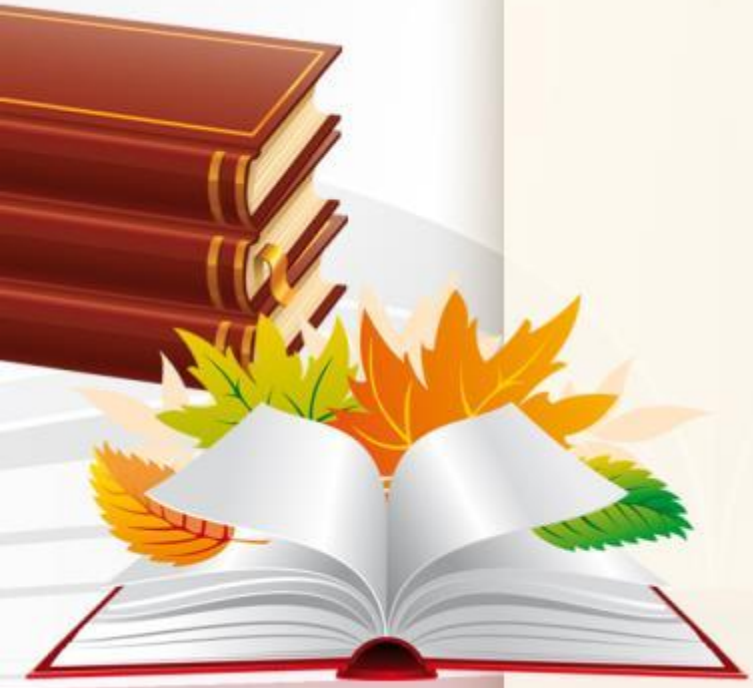

Выполнила: учитель информатики
Ананьева Елена Сергеевна
ГБОУ школа №489

# Составьте алгоритм

- Собираюсь в школу
- Собираюсь на рыбалку
- Как построить скворечник
- Как решить задачу по математике
- Как сделать уборку дома

# Способы записи алгоритмов

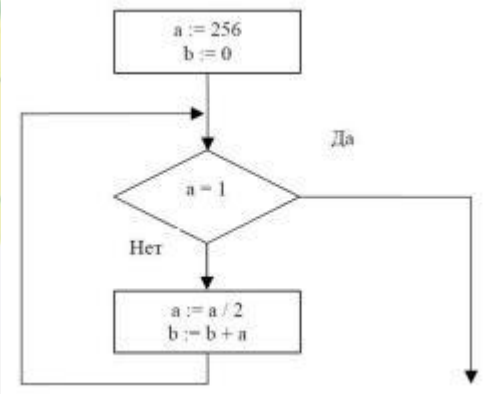


- Графический способ (блок-схема)
- Словесный
- Табличный

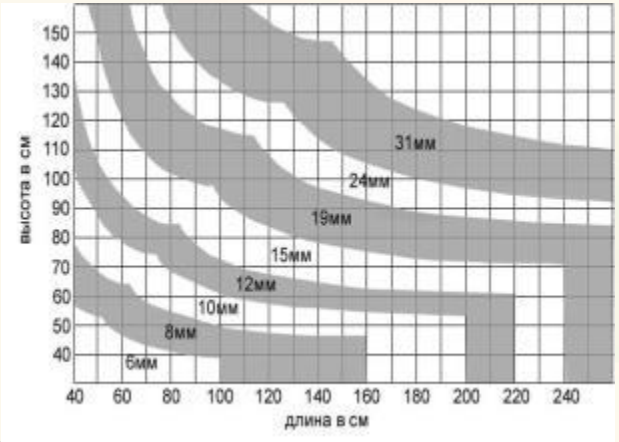


**Алгоритм нахождения наибольшего общего делителя (НОД) двух натуральных чисел может быть следующим:**

1) задать два числа;
2) если числа равны, то взять любое из них в качестве ответа и остановиться, в противном случае продолжить выполнение алгоритма;
3) определить большее из чисел;
4) заменить большее из чисел разностью большего и меньшего из чисел;
5) повторить алгоритм с шага 2.

# Виды алгоритмов

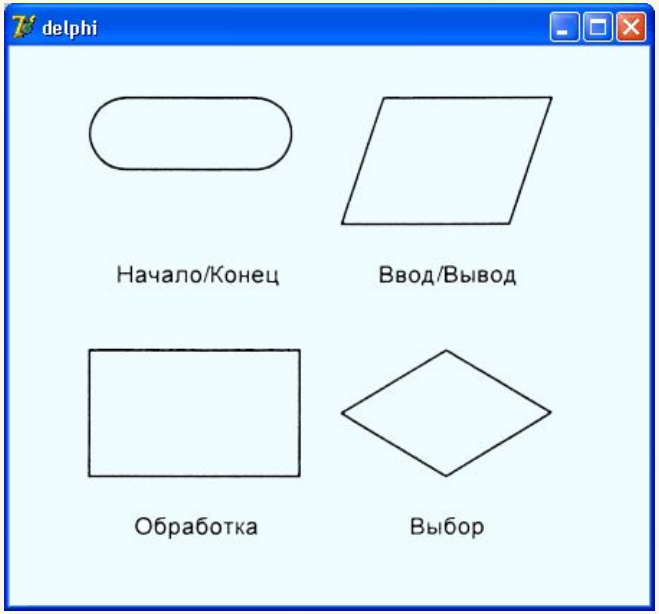

- Линейный
- Разветвляющийся (Ветвление)
- Циклический

# Соберем портфель в школу

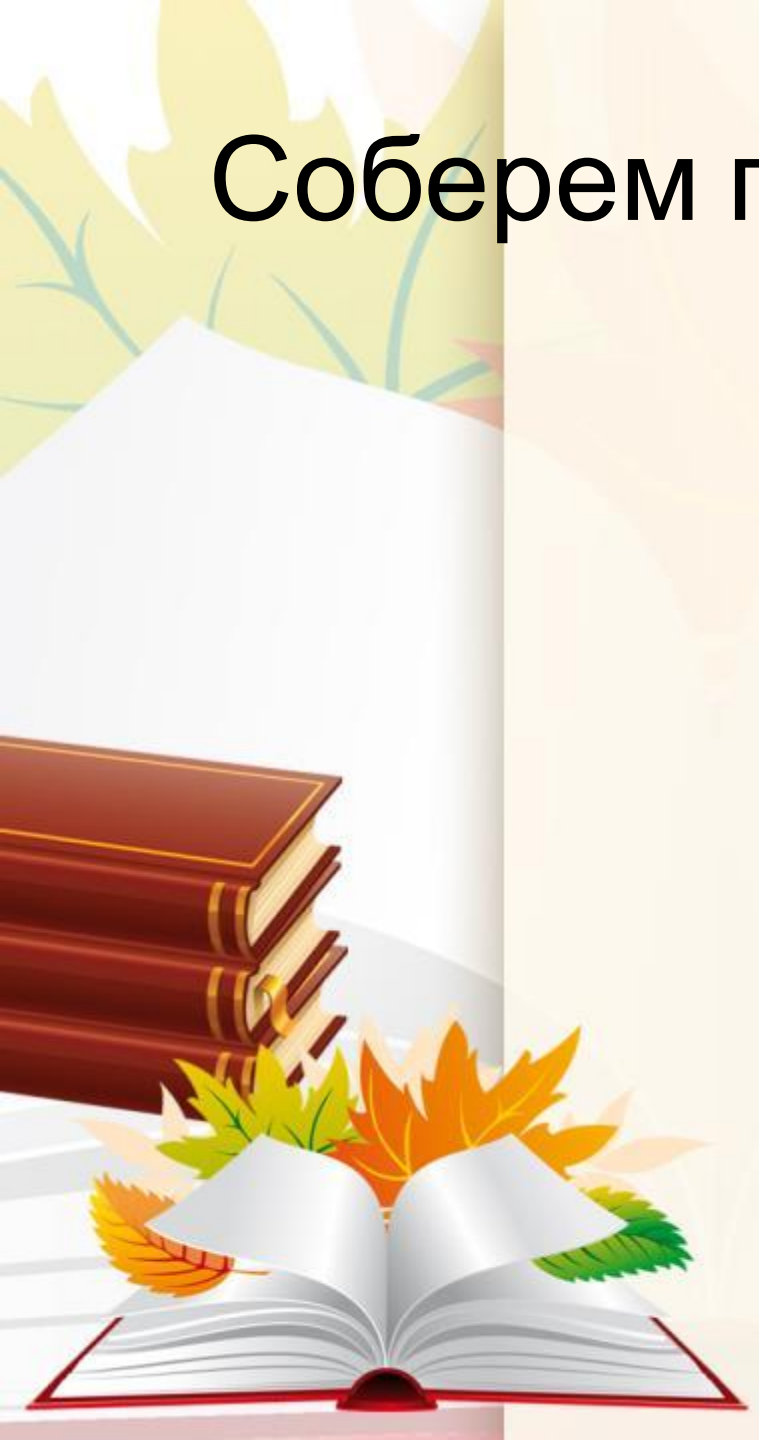

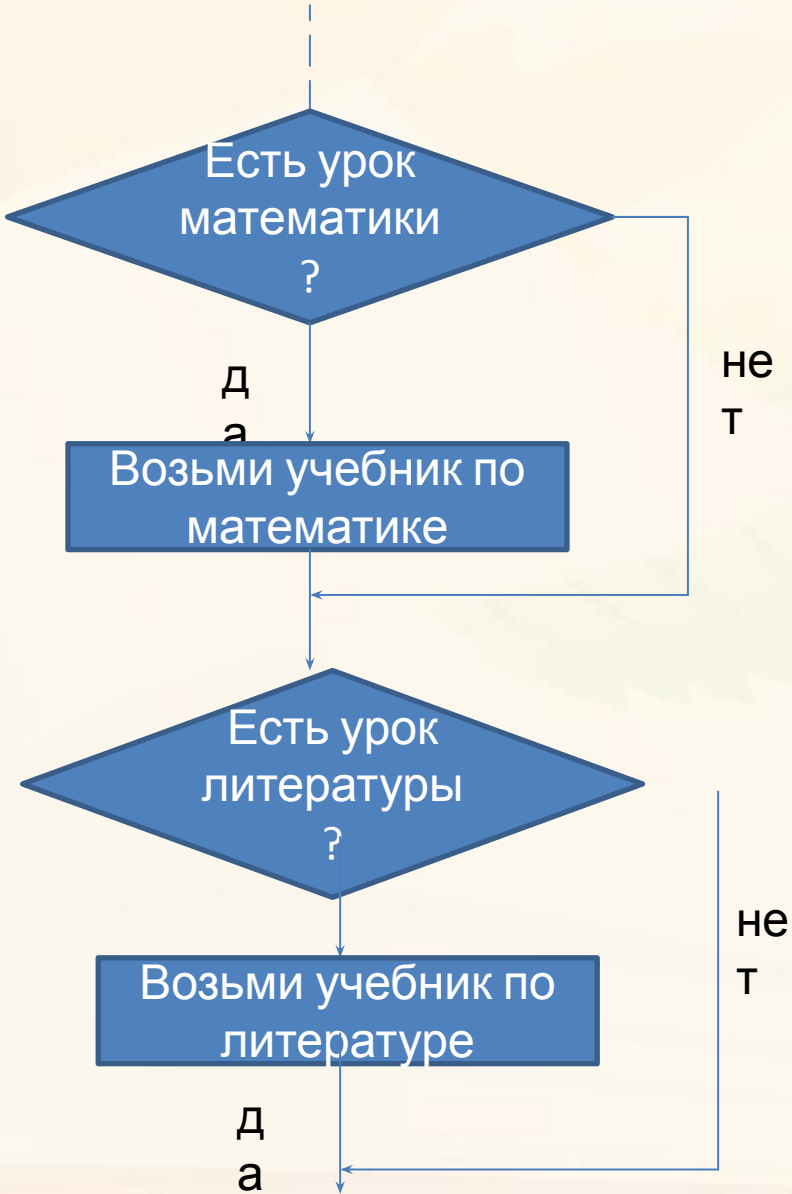

# Содержимое портфеля

1. Учебник по математике
2. Тетрадь по математике
3. Учебник по информатике
4. Тетрадь по информатике
5. Папка
6. Пенал
7. Ручка

# Содержимое портфеля

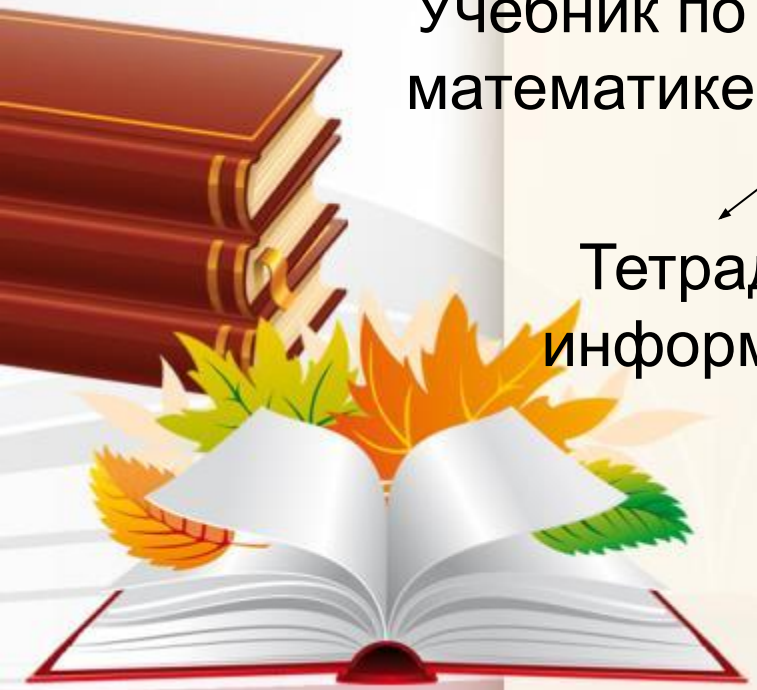

**Портфель**

- Учебник по математике
- Папка
  - Тетрадь по информатике
  - Тетрадь по математике
- Пенал
  - Ручка
- Учебник по информа-тике

# Организация информации в виде дерева

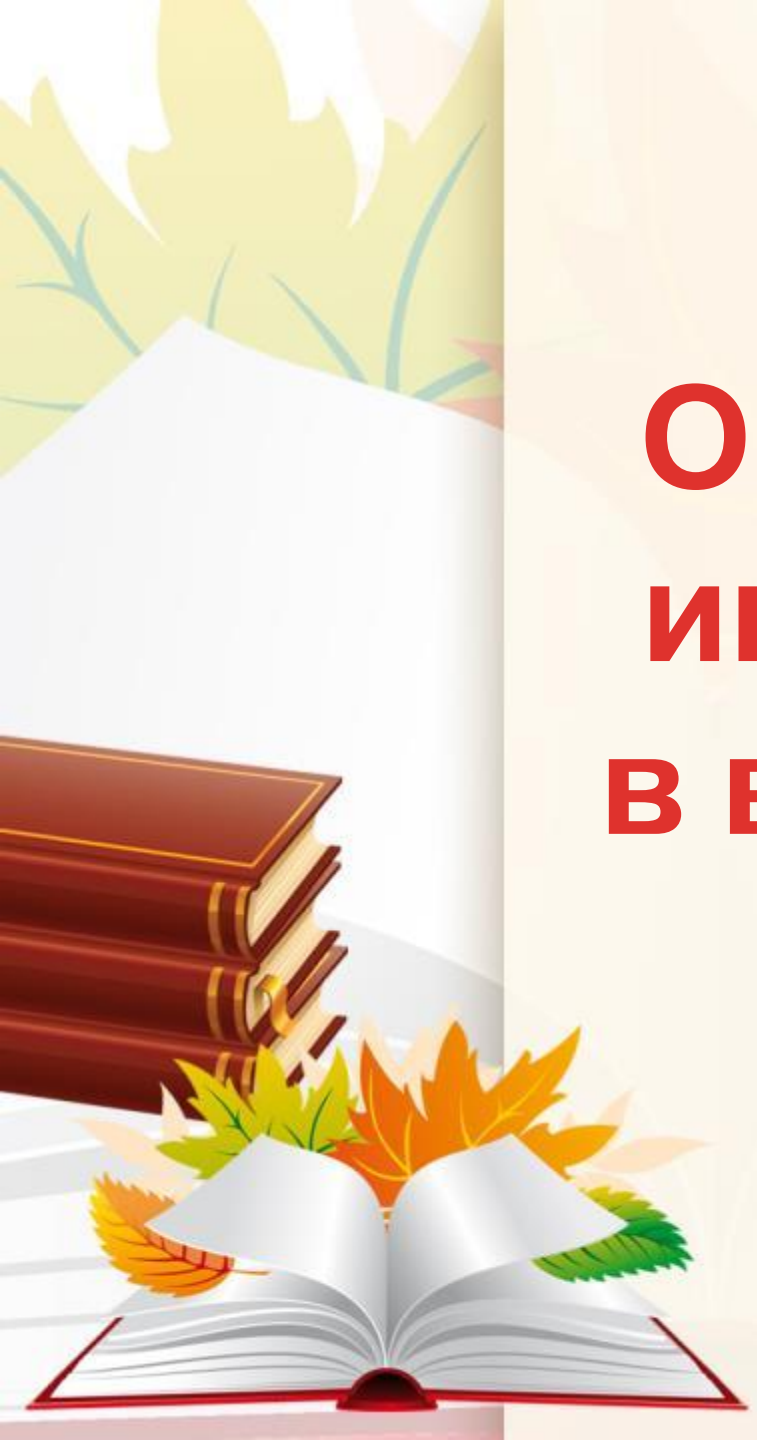

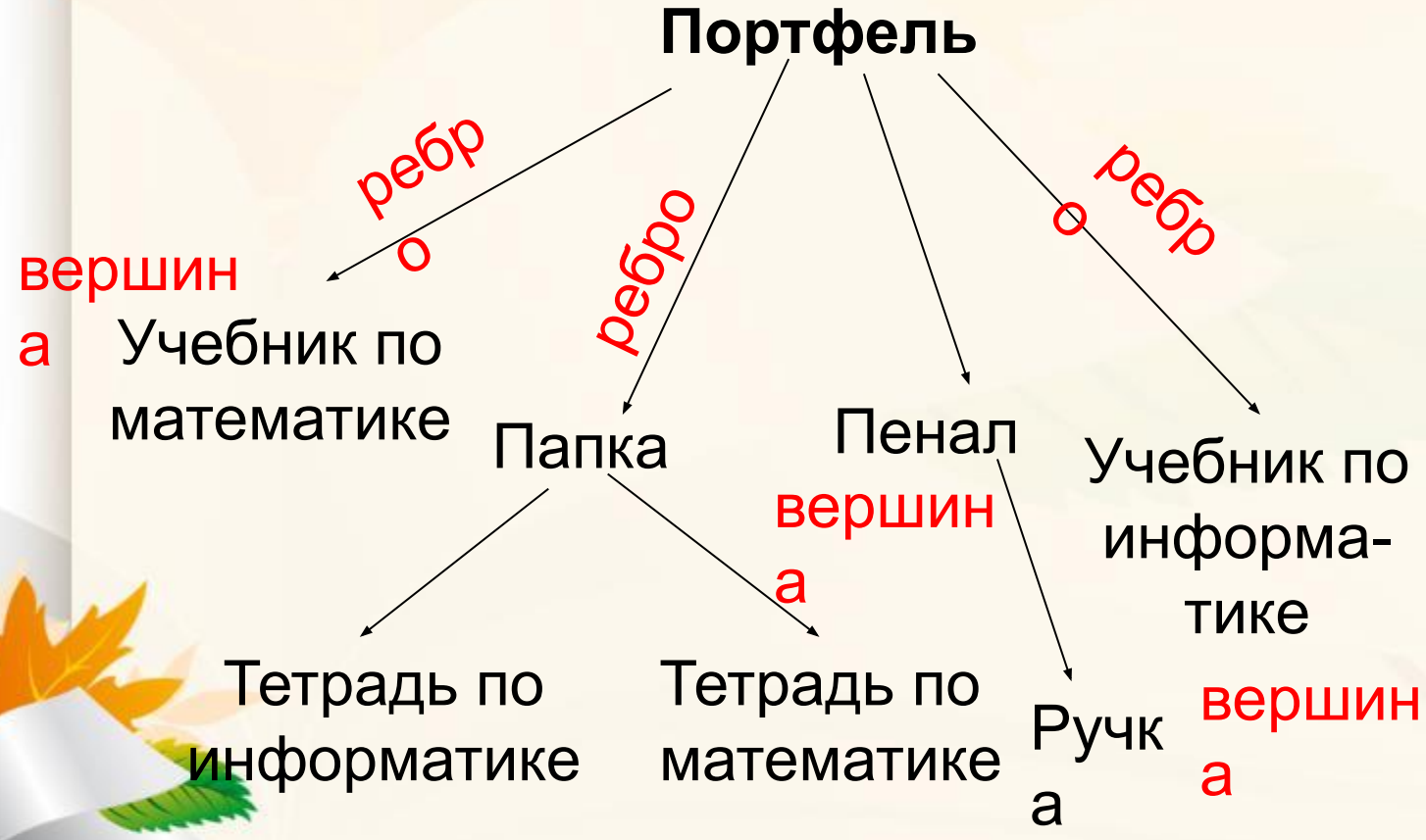

Дерево состоит из вершин и рёбер, их соединяющих. Вершины соответствуют объектам, а рёбра – связям между ними.

# Вершина, в которую не входит ни одного ребра, называется корнем.

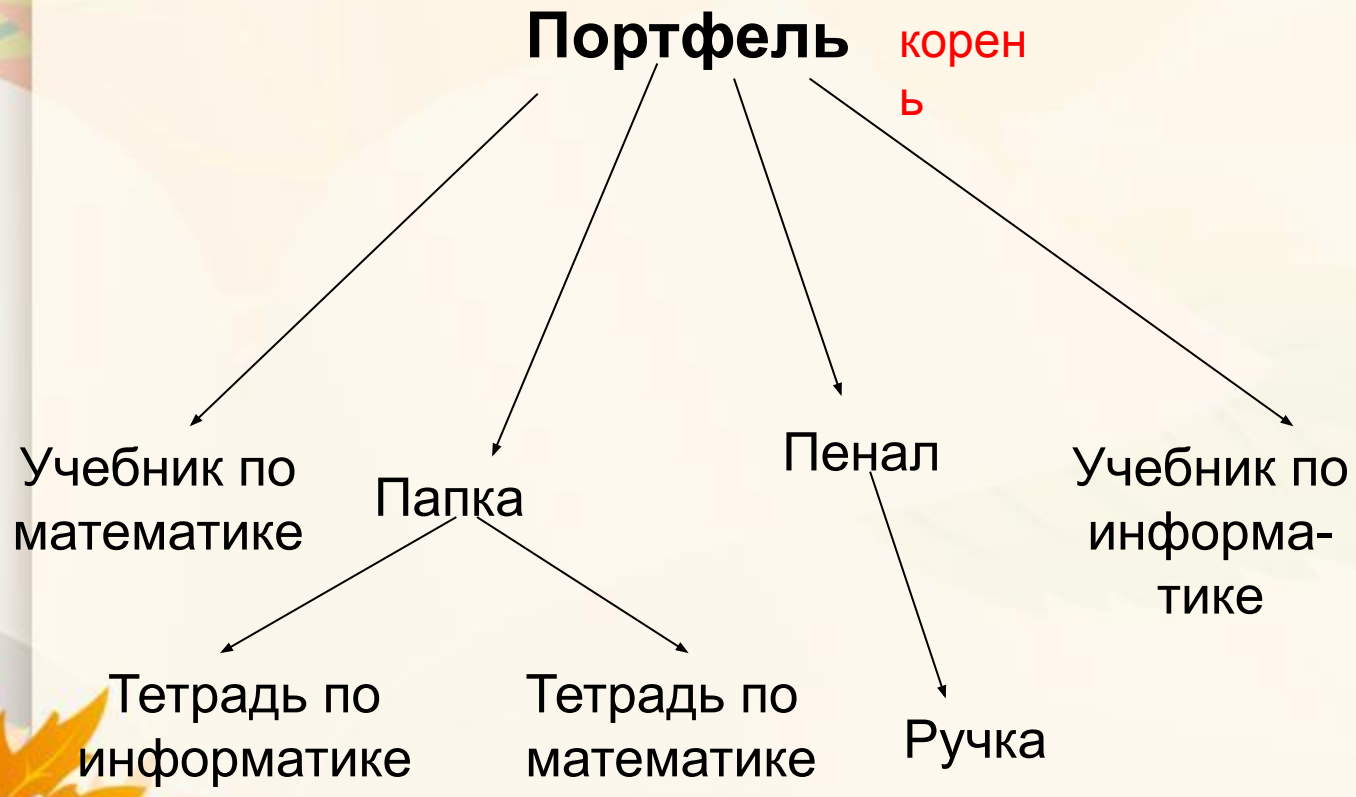

Вершины, из которых не выходит ни одного ребра, называются листьями.

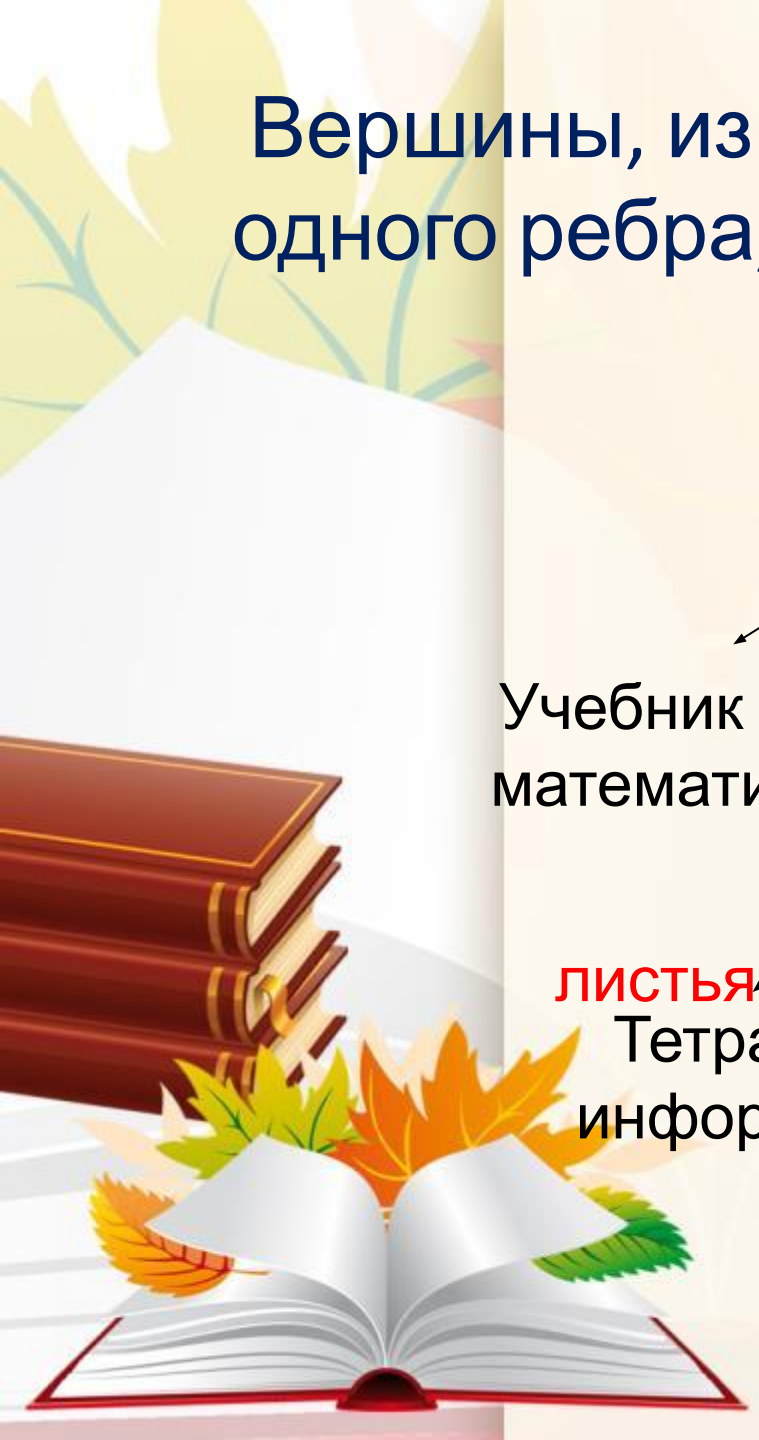

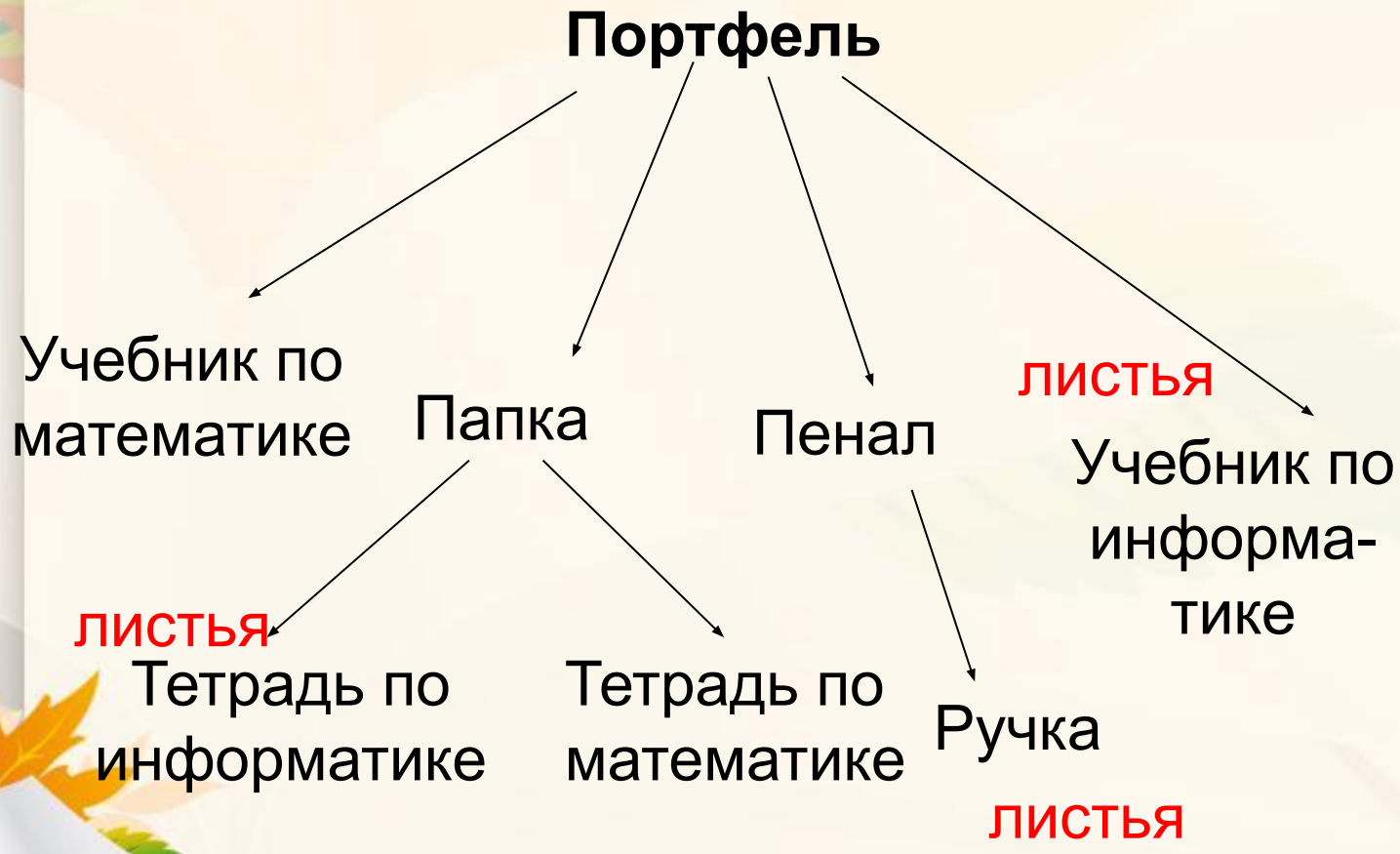

# И в каждую вершину дерева (кроме корневой) входит только одно ребро.

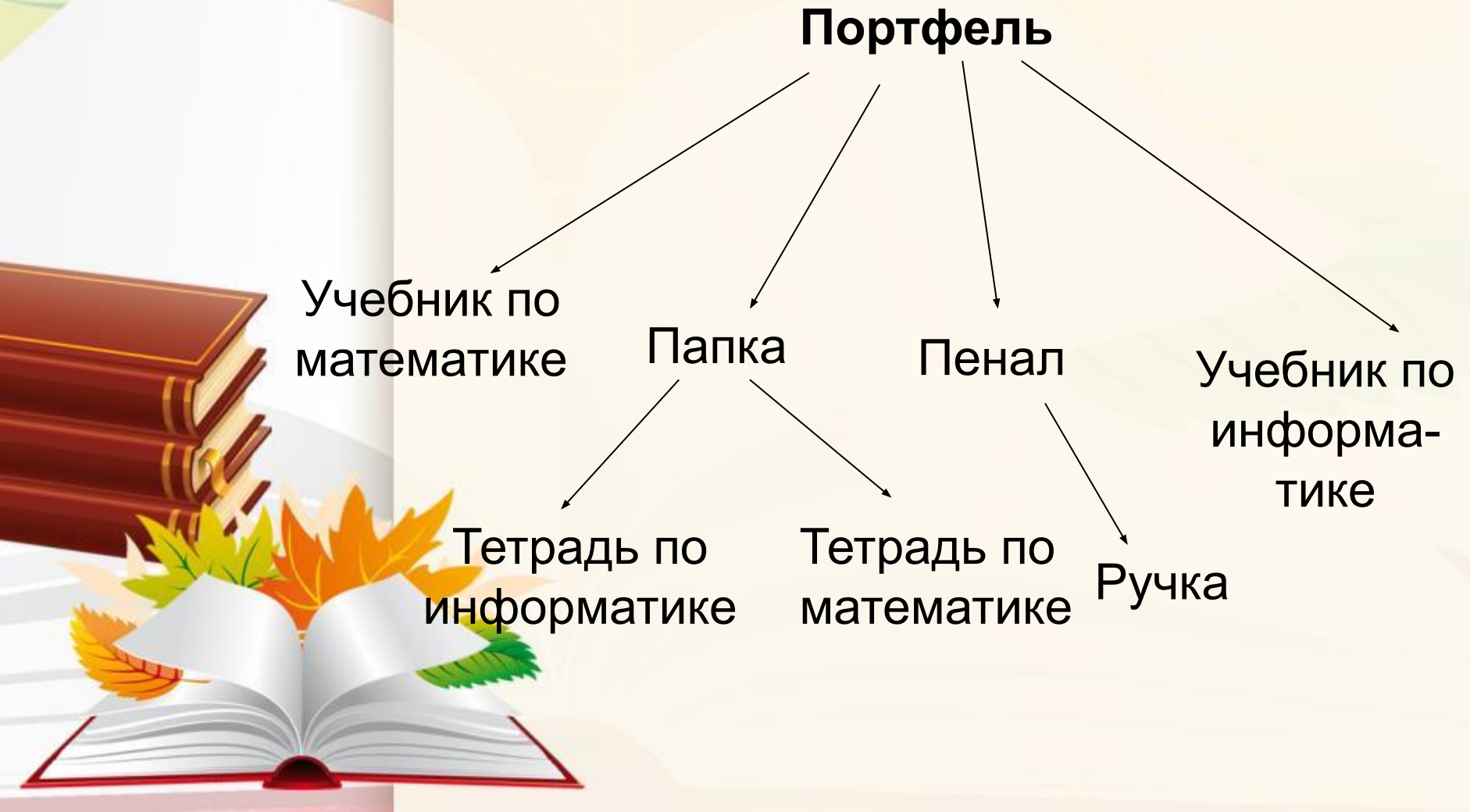

# Верны ли утверждения для дерева?

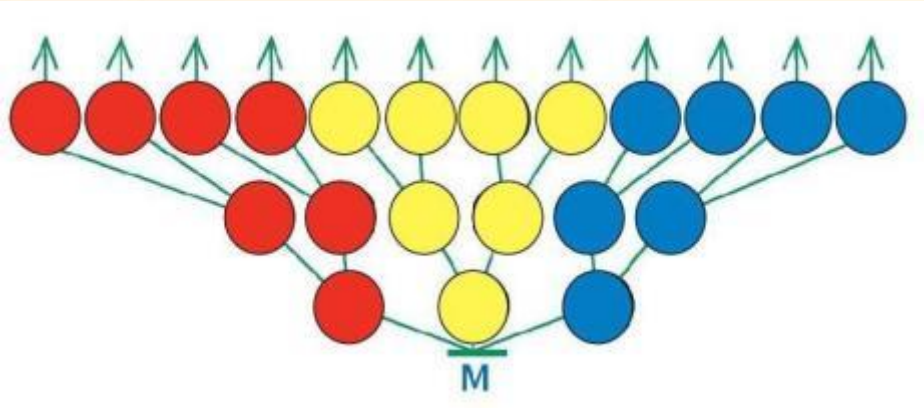


1. В дереве М три уровня бусин.
2. Каждая бусина дерева М, кроме корневых бусин, такая же, как ее предыдущая бусина.
3. Каждая бусина дерева М, кроме листьев, имеет две следующие бусины.

# Нарисуйте такое дерево L, чтобы все эти утверждения были истинными:

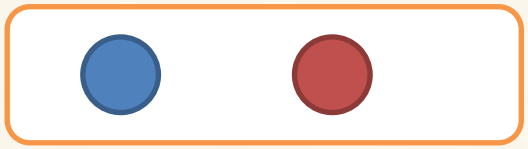

- В дереве L два уровня бусин.
- Каждая бусина дерева L, кроме листьев имеет три следующие бусины.
- Мешок К – это мешок всех корневых бусин

к

# Проверяем себя

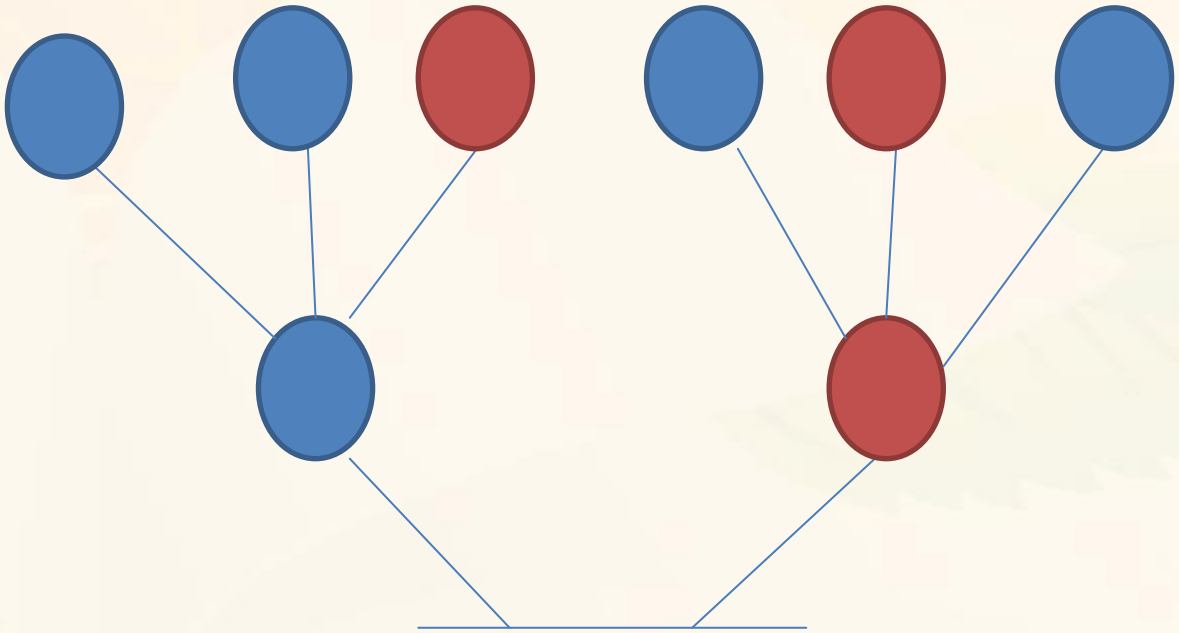

# Нарисуйте в тетрадях дерево бассейна реки Волги

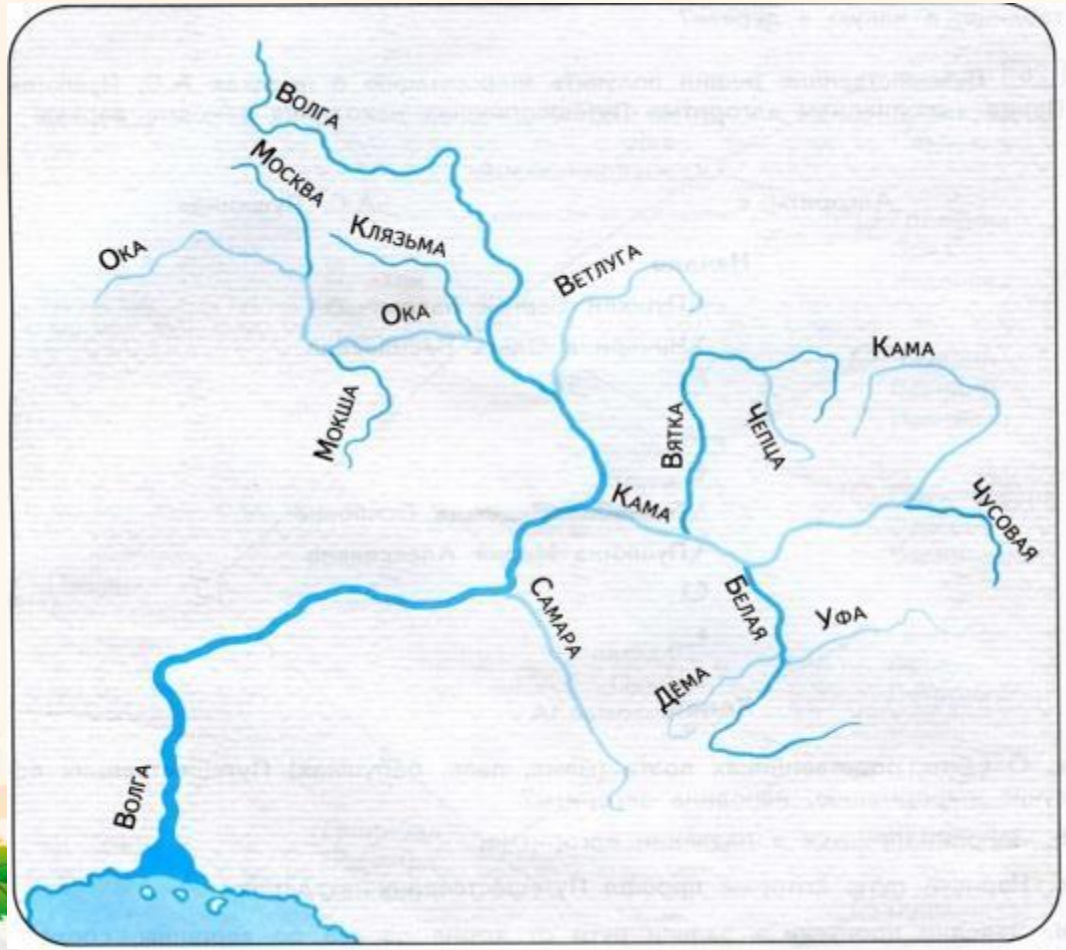

# Проверяем себя

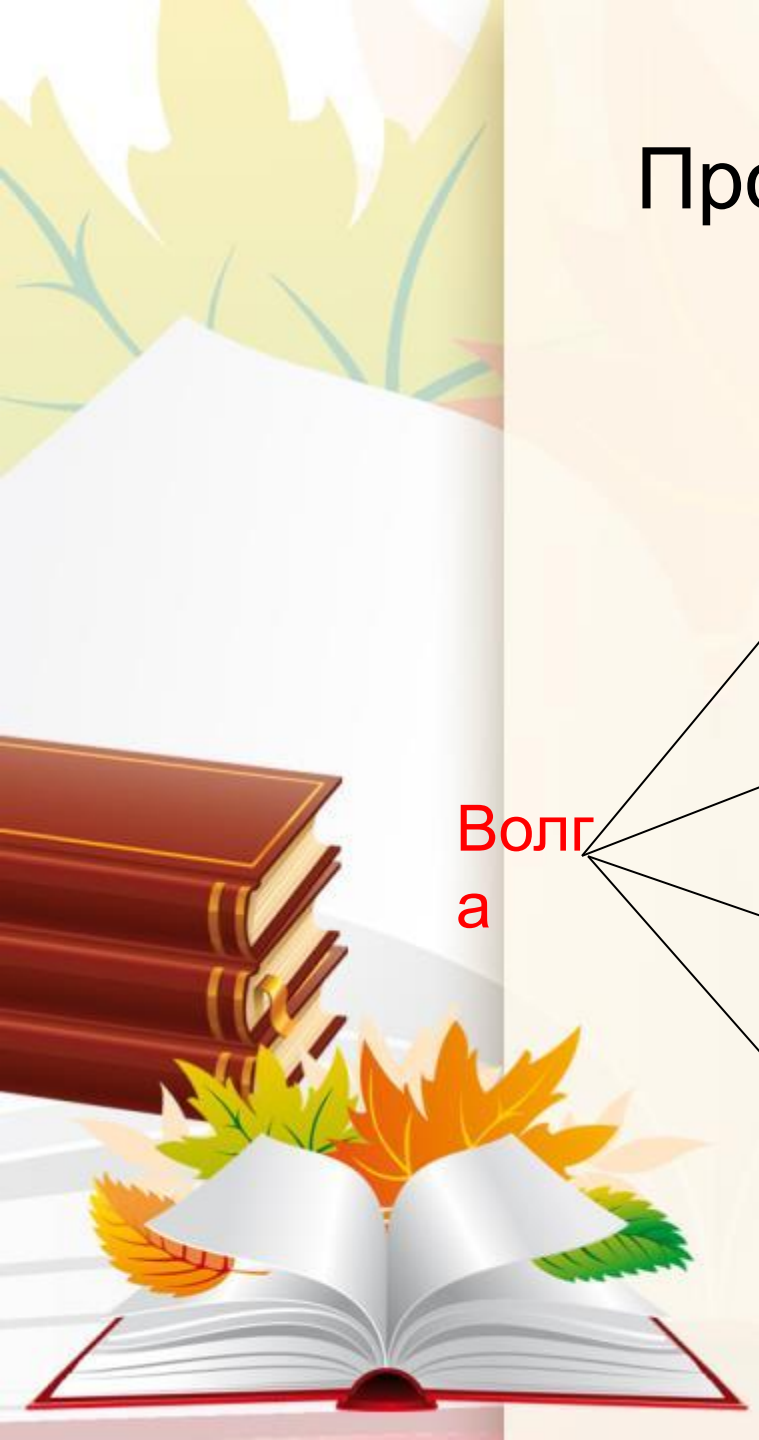

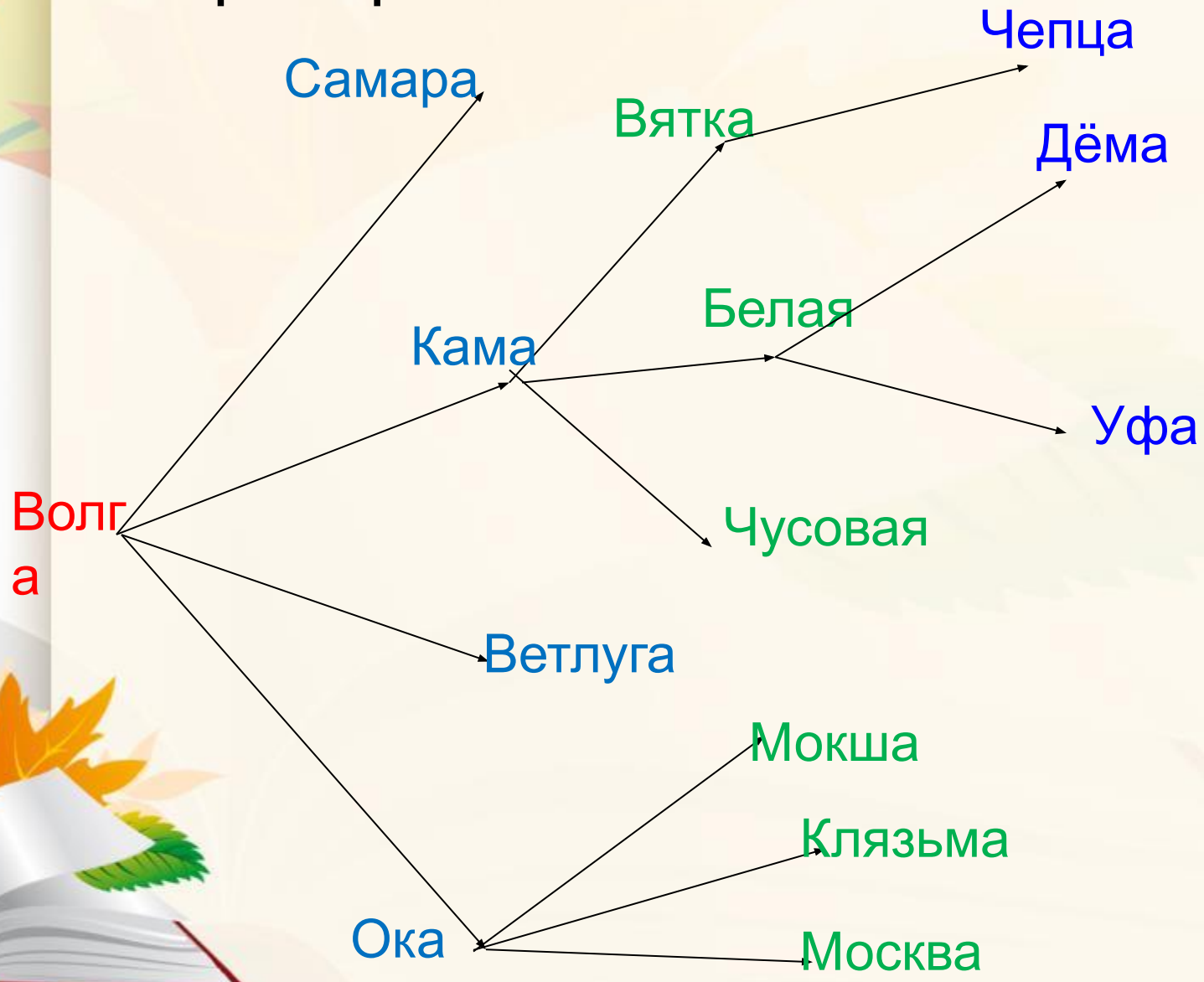

# Нарисуйте дерево устройства шариковой ручки

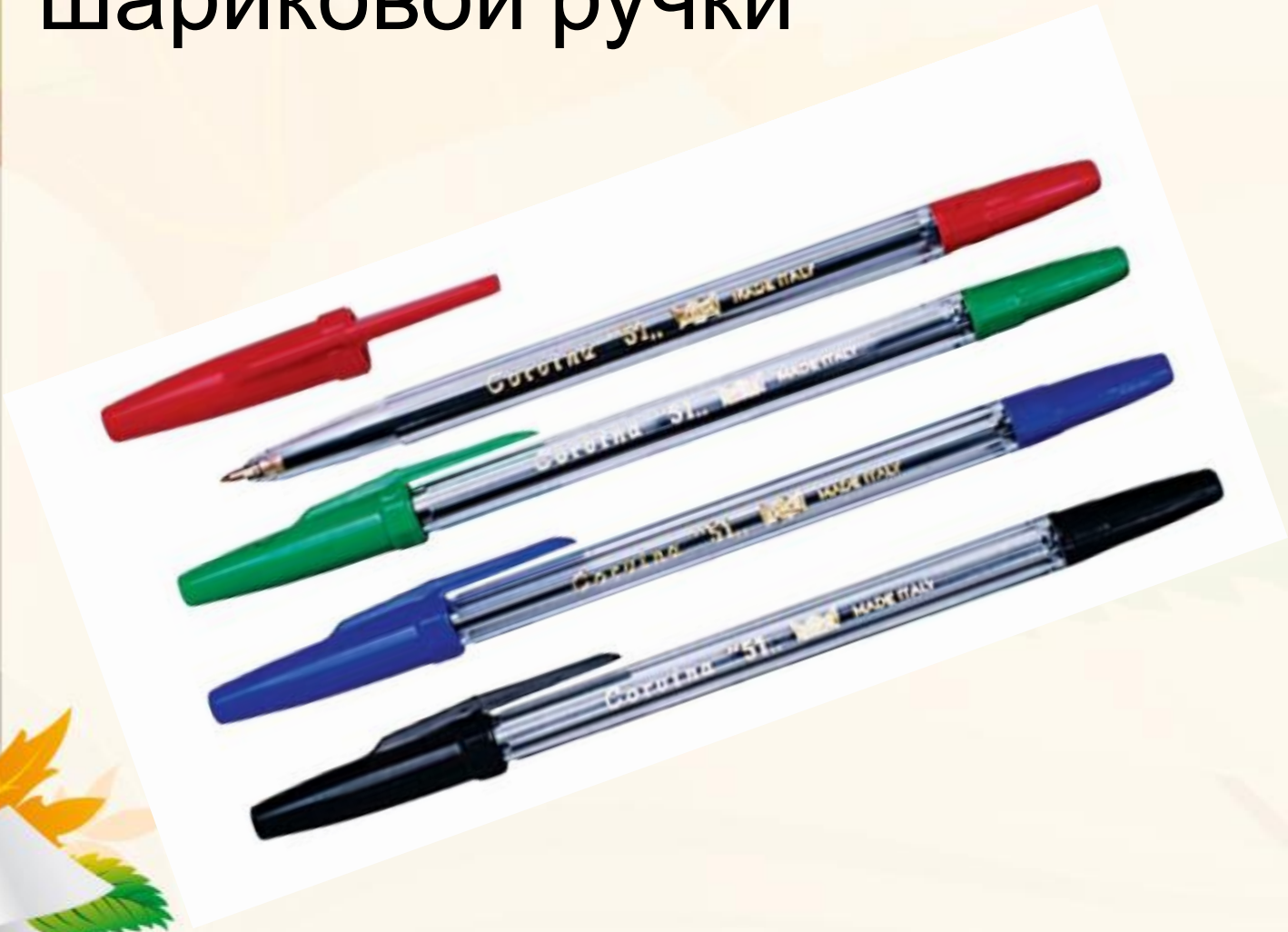

# Проверяем себя

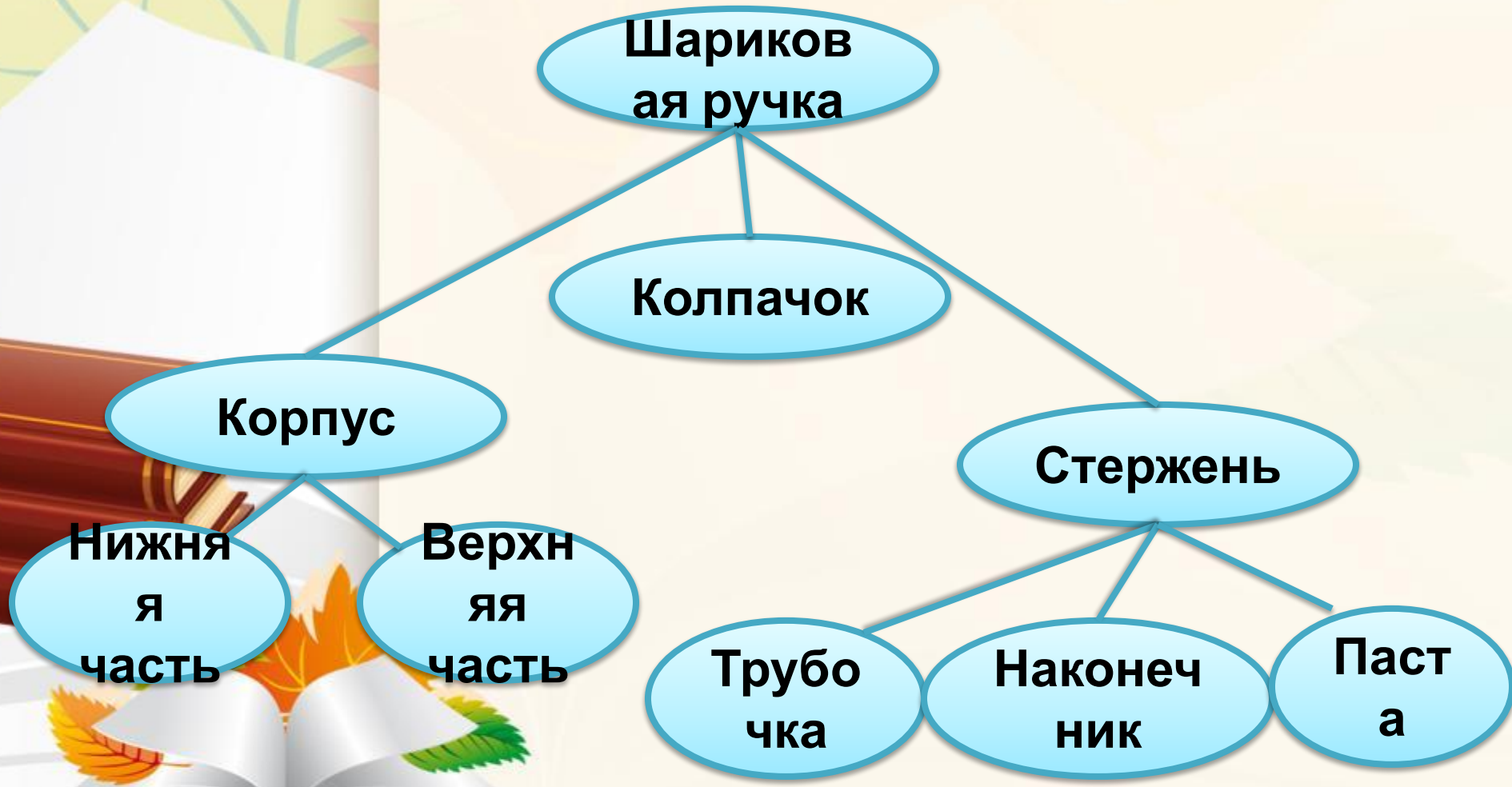

# Выполните задания

Создайте два варианта дерева системы «Компьютер», содержащего следующие вершины: **процессор, оперативная память, внешняя память, клавиатура, монитор, принтер;** а) линия связи обозначает отношение «передает информацию»; б) линия связи обозначает отношение «управляет».

# Выполните задания

Нарисуйте родословное дерево своей семьи (только по мужской линии или только по женской) с наибольшим числом известных вам уровней. Полученной дерево приведите к табличной форме. В полях, значения которых неизвестны, поставьте прочерки.

# Источники


- http://www.pandia.ru/text/77/21/69122.php
- http://www.krugosvet.ru/enc/nauka_i_tehnika/matematika/ALGORITM.html
- http://ru.wikibooks.org/wiki/Виды_информации_и_её_свойства
- http://images.yandex.ru/yandsearch?text=алгоритм%2С+дерево