Древняя Греция.

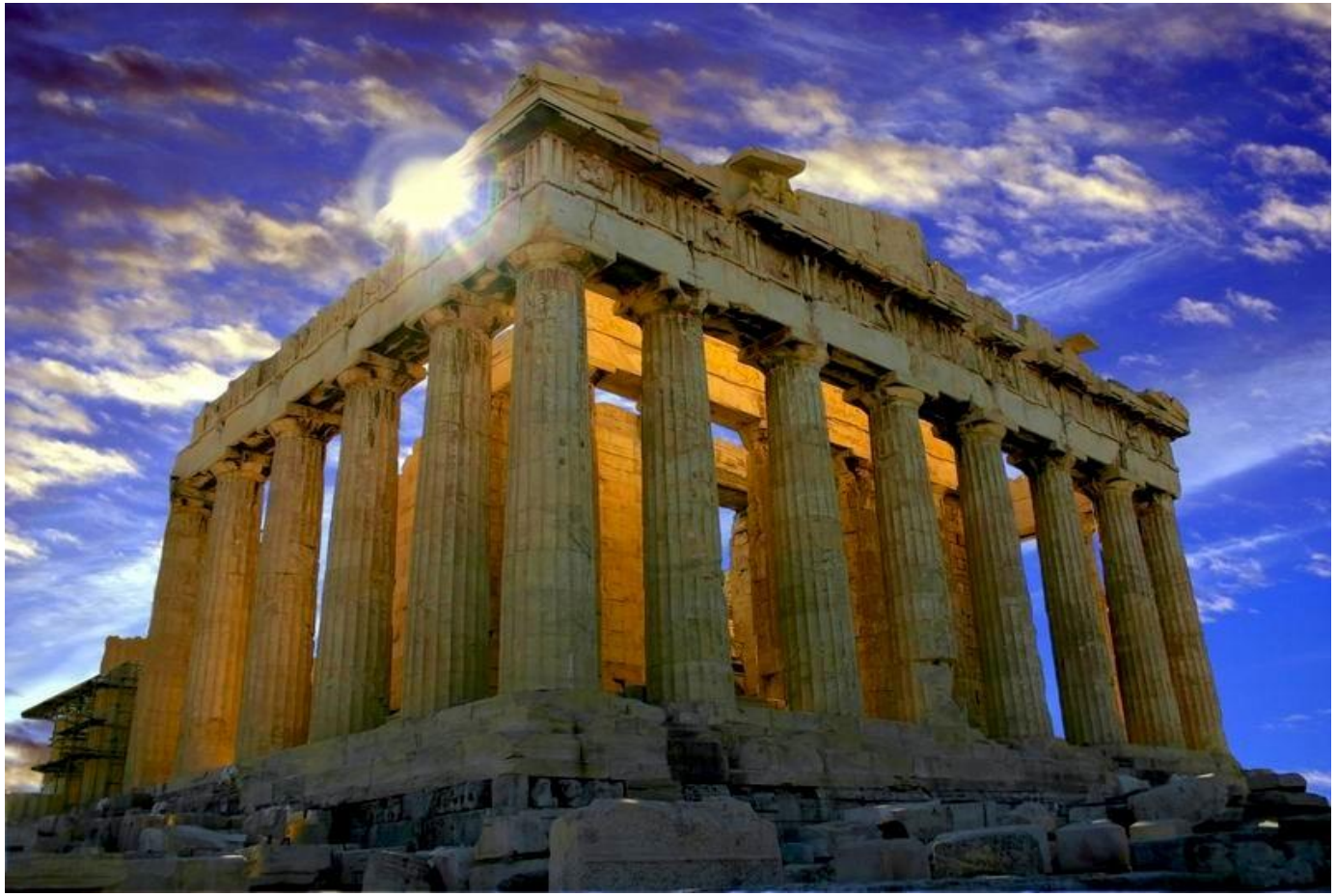

Учитель истории МБОУ «Глебычевская СОШ» Некачайло С.И.

???

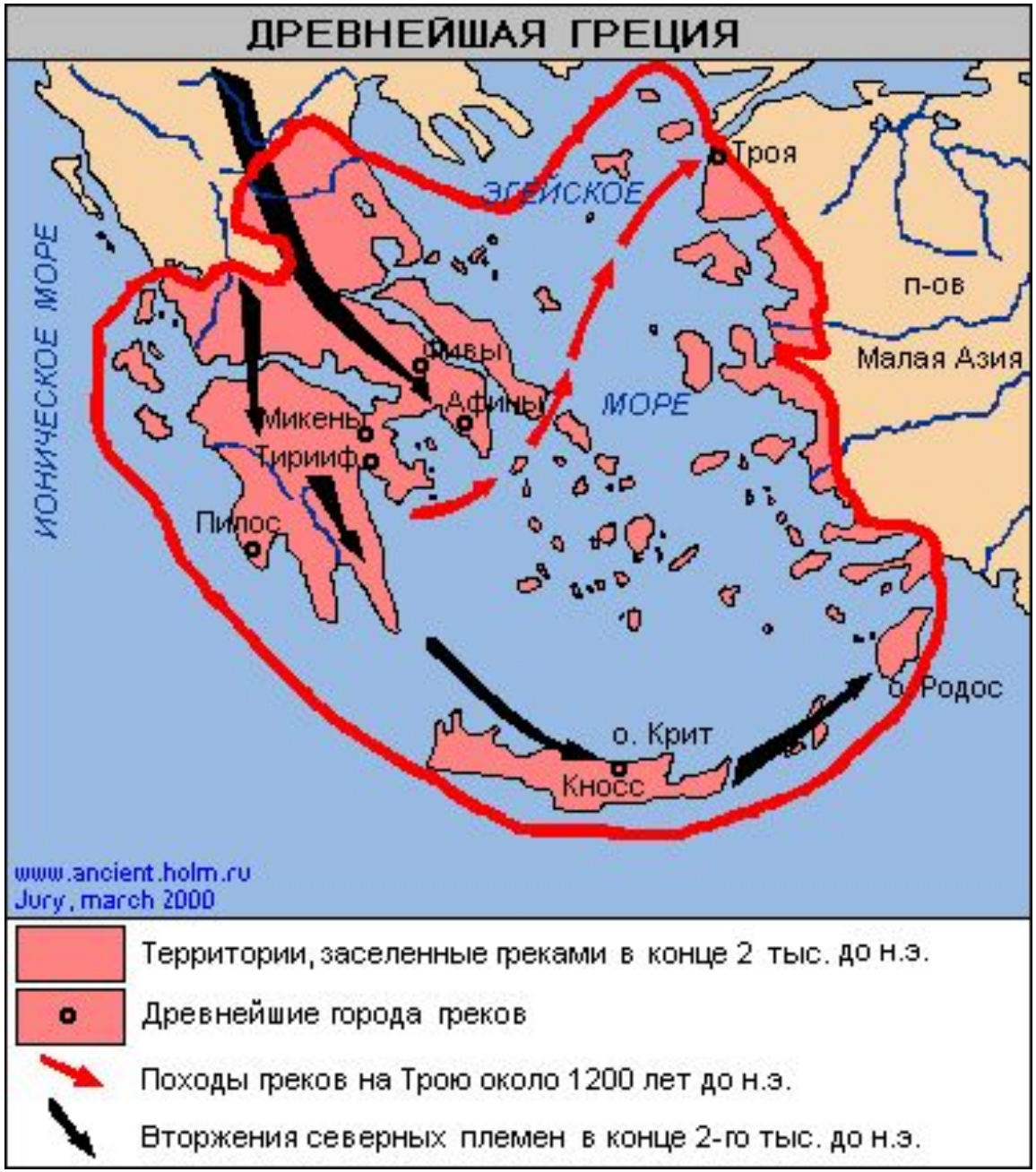

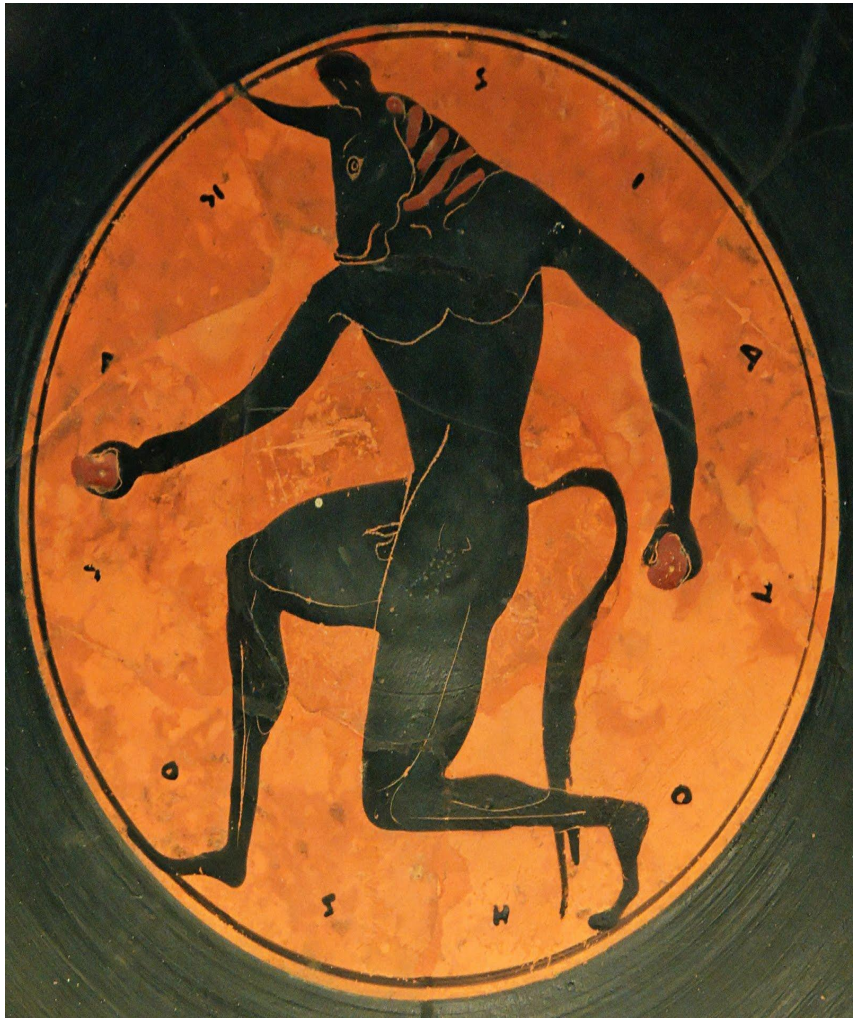

- **Определите …положение Греции.**
- **Какие известные нам страны находятся на юге и юго-востоке страны?**
- **Запишите пункт плана**

- **Какие названия в Греции знакомы вам по древним мифам? Расскажите.**

Проверь себя!

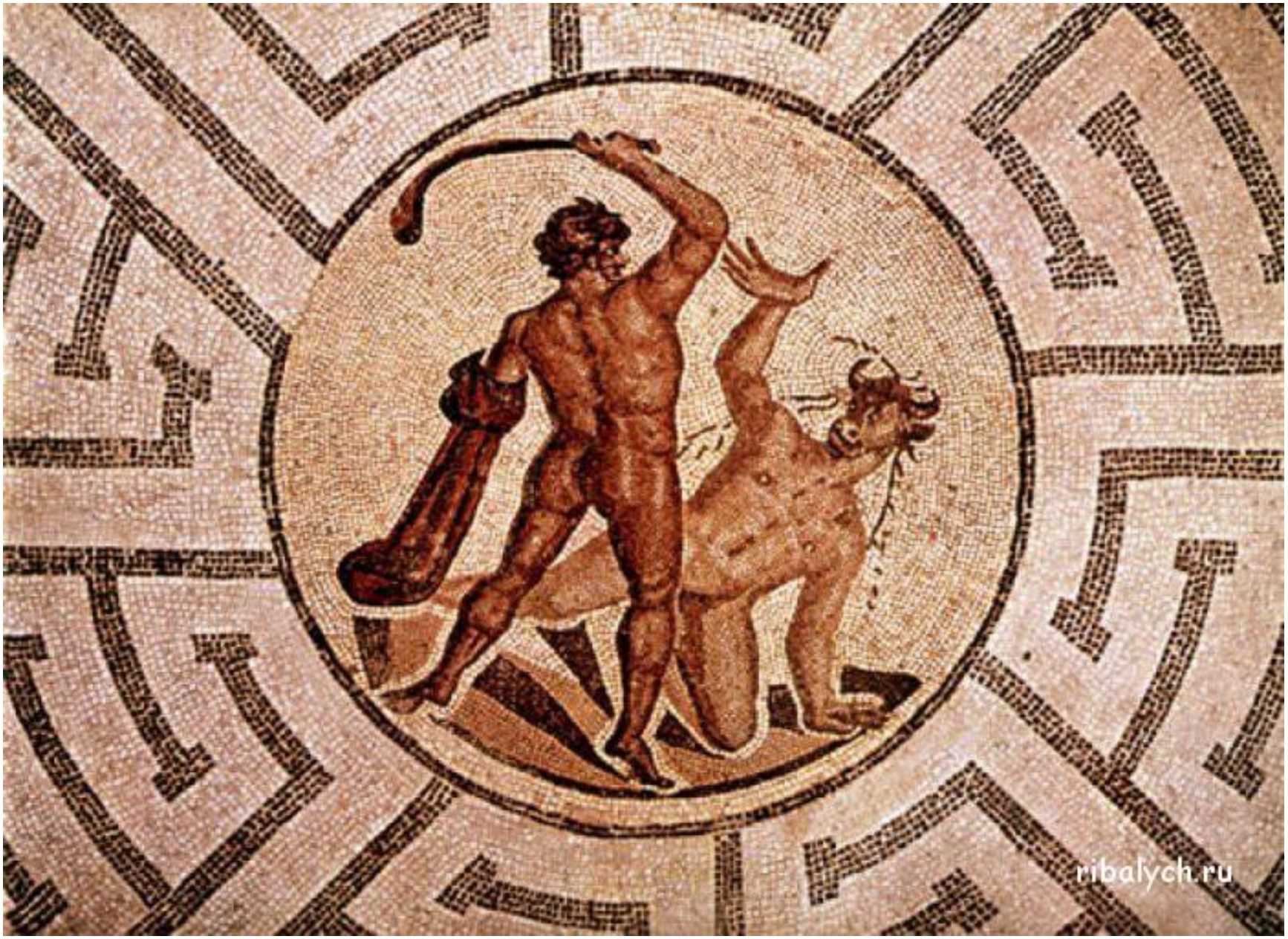

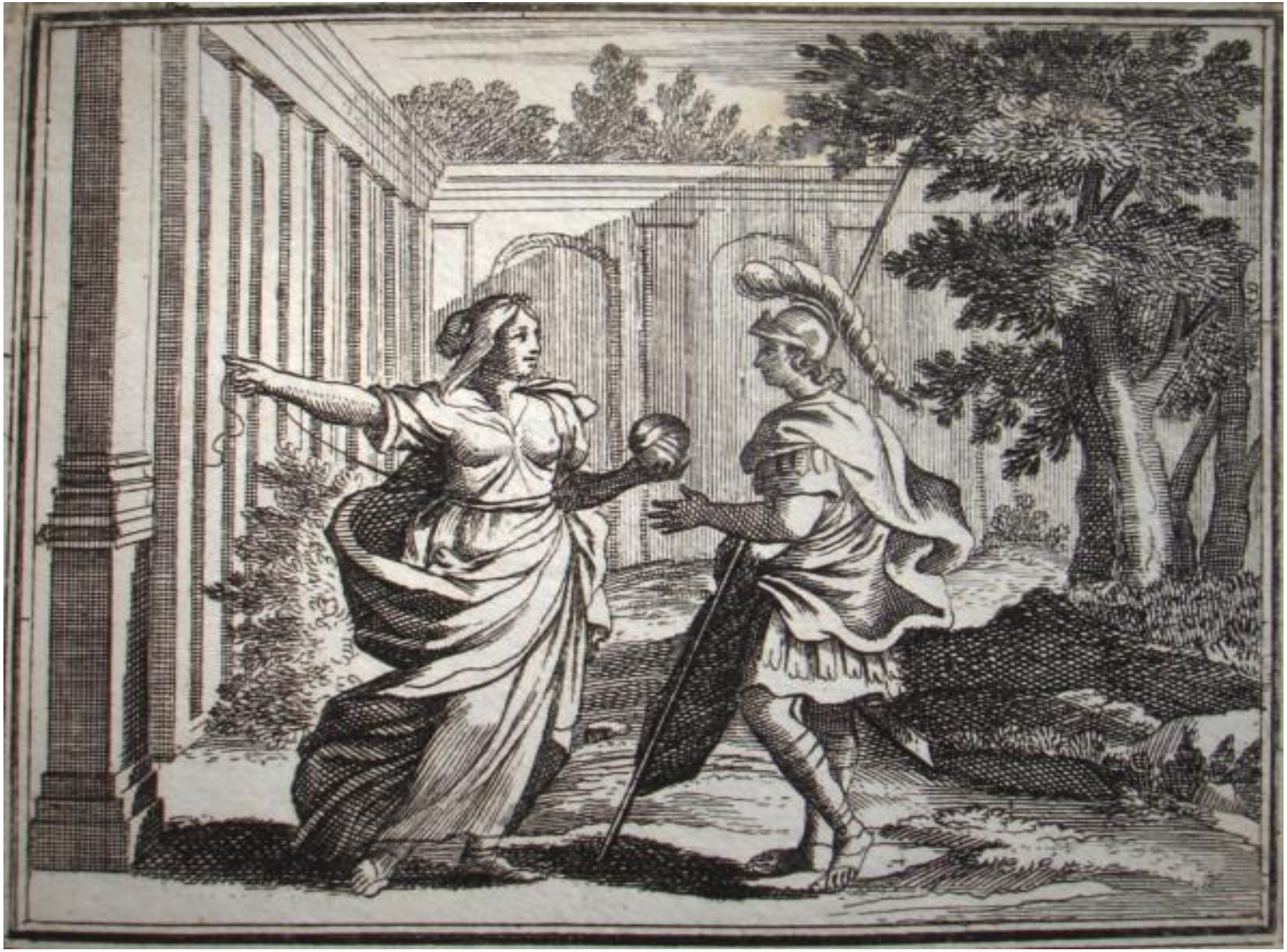

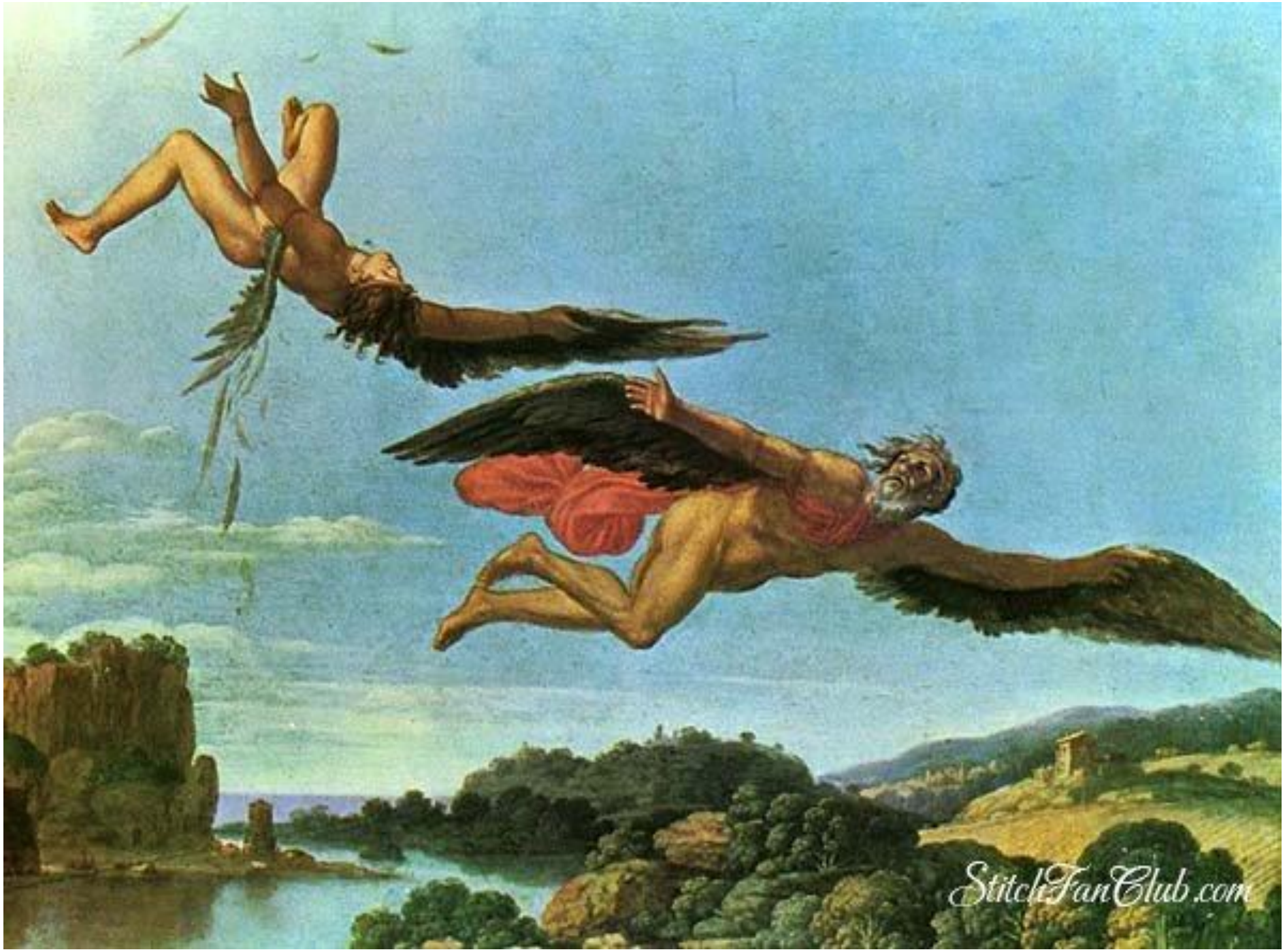
StitchFanClub.com

Микены и Троя.

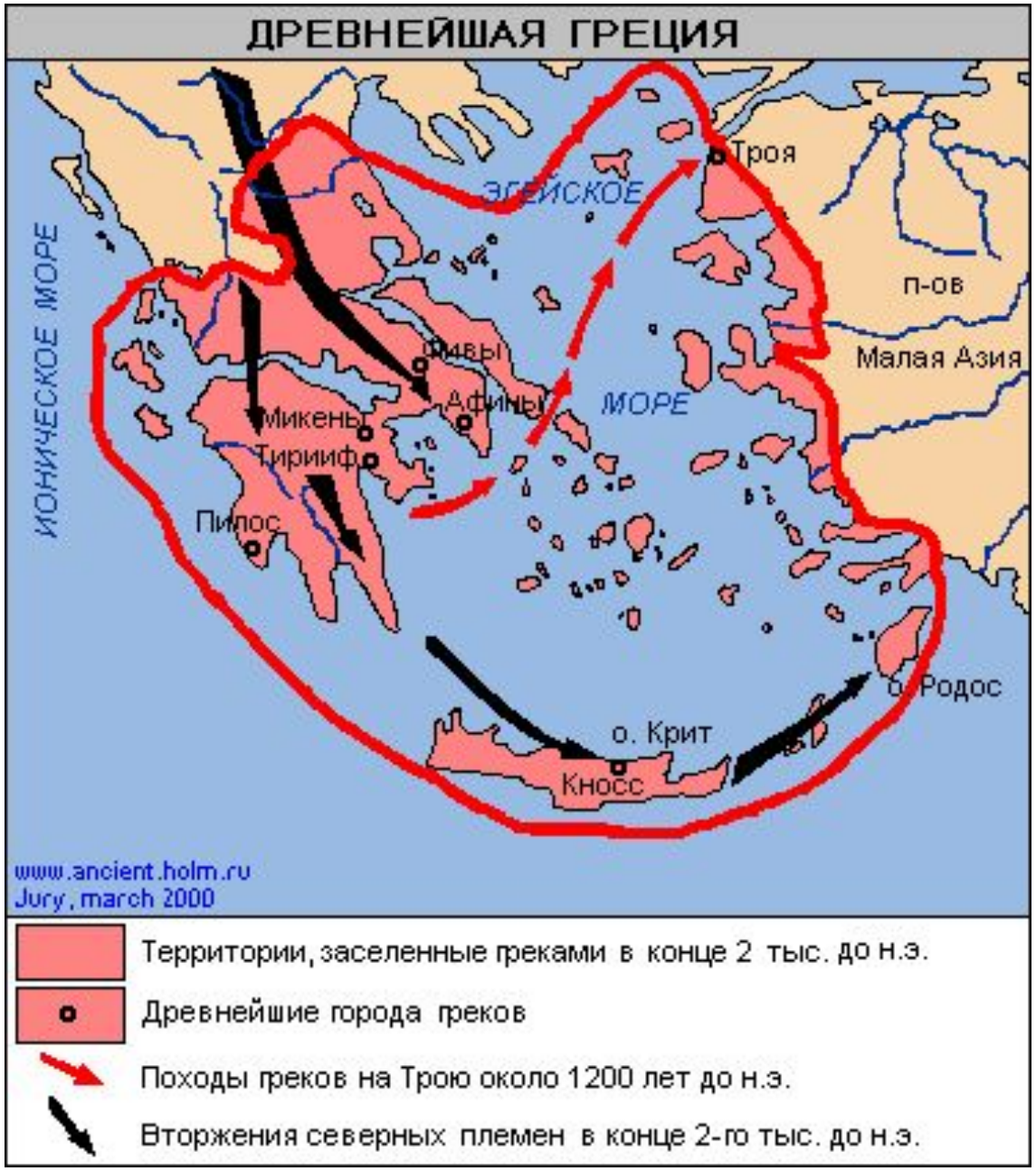

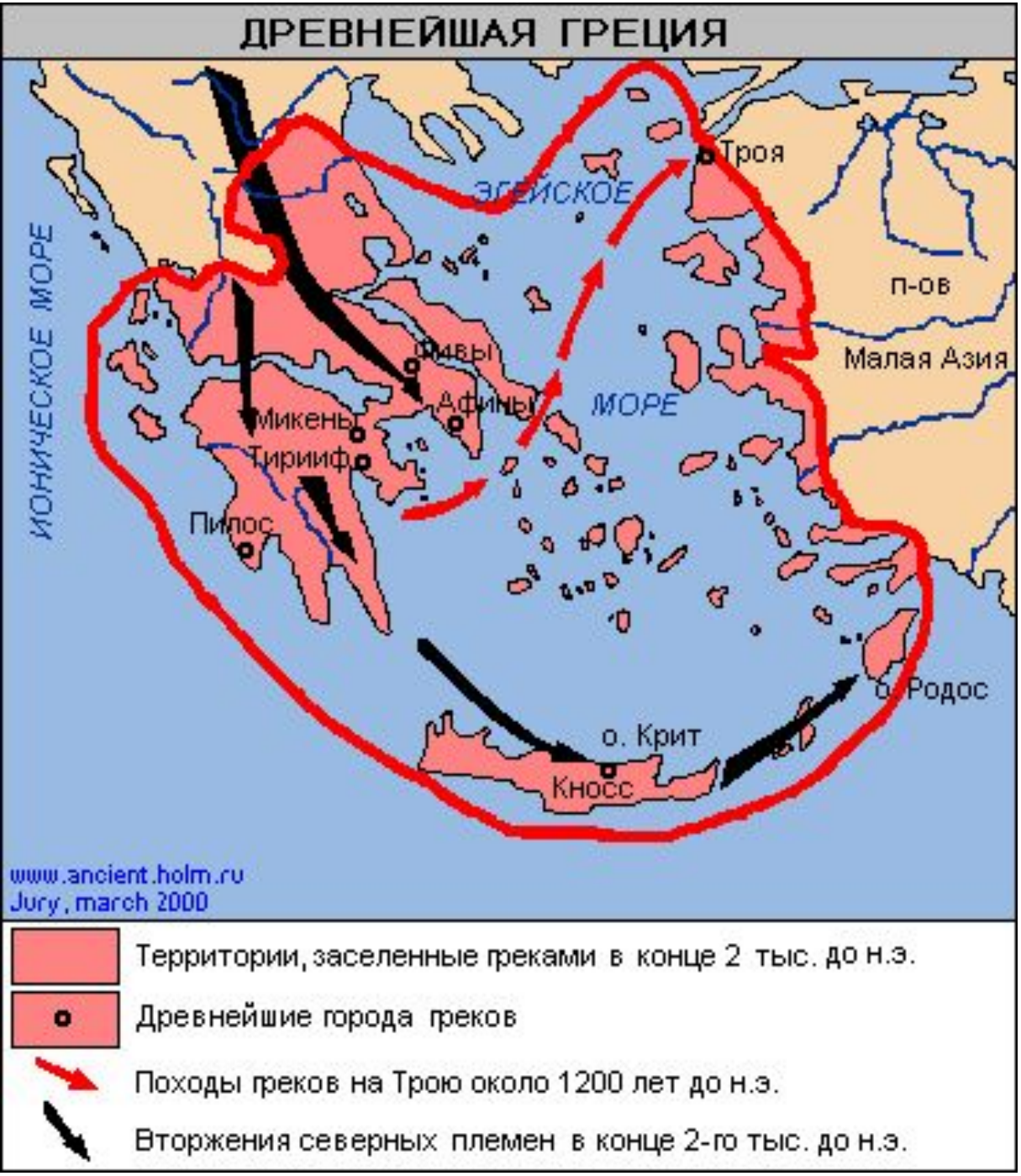

- **Найдите на карте эти города.**
- **Опишите их местоположение.**
- **По тексту учебника п.25 сделайте общий вывод о городе Микены.**

- **Покажите не карте события 1200 г. до н.э.**
- **Что случилось потом? Покажите на карте.**
- **Отметьте дату на ленте времени. Сколько лет назад это произошло?**

Дополните миф. Однажды Боги….

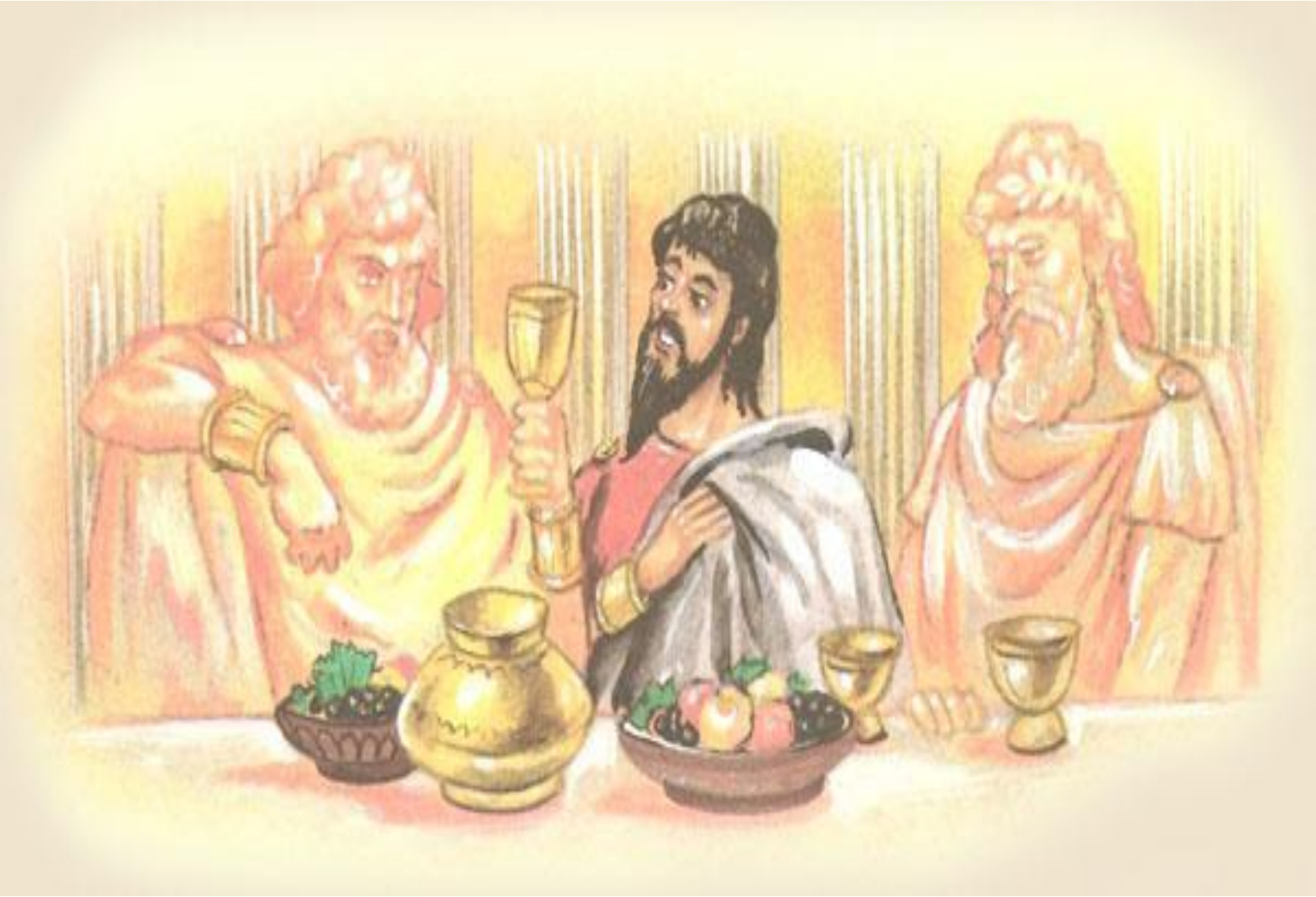

Заспорили…

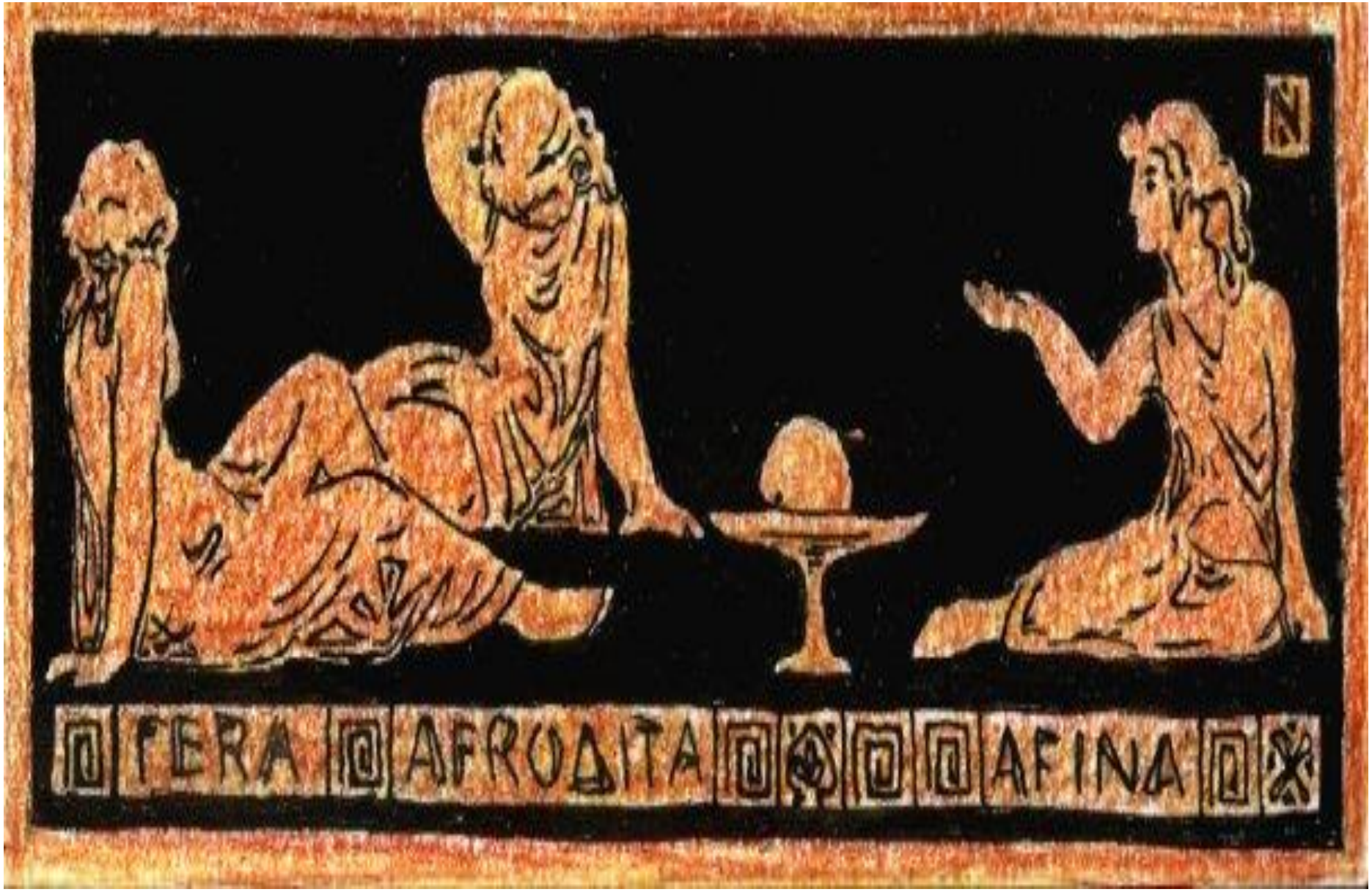

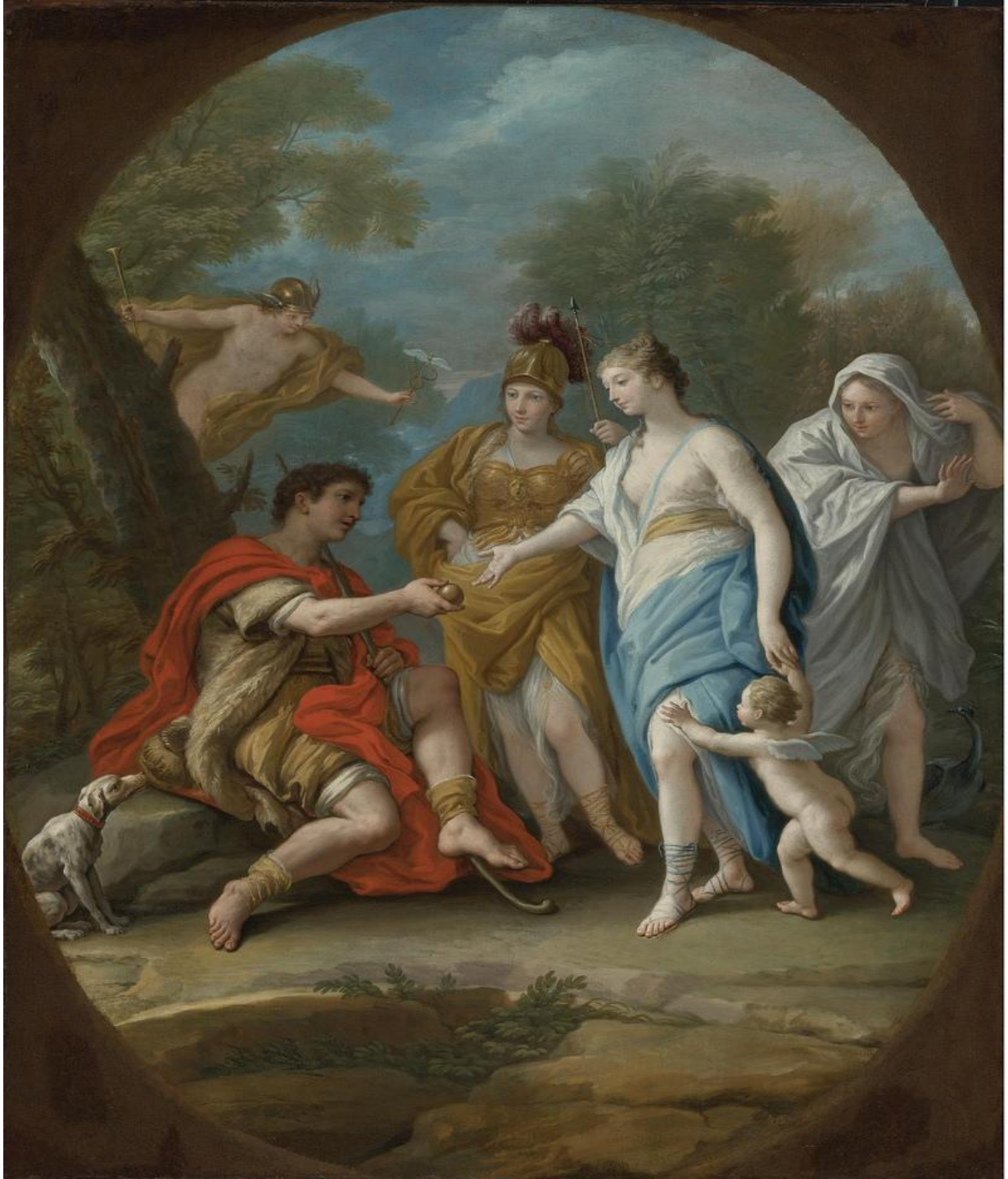

Рассудил богинь…

Похитил….

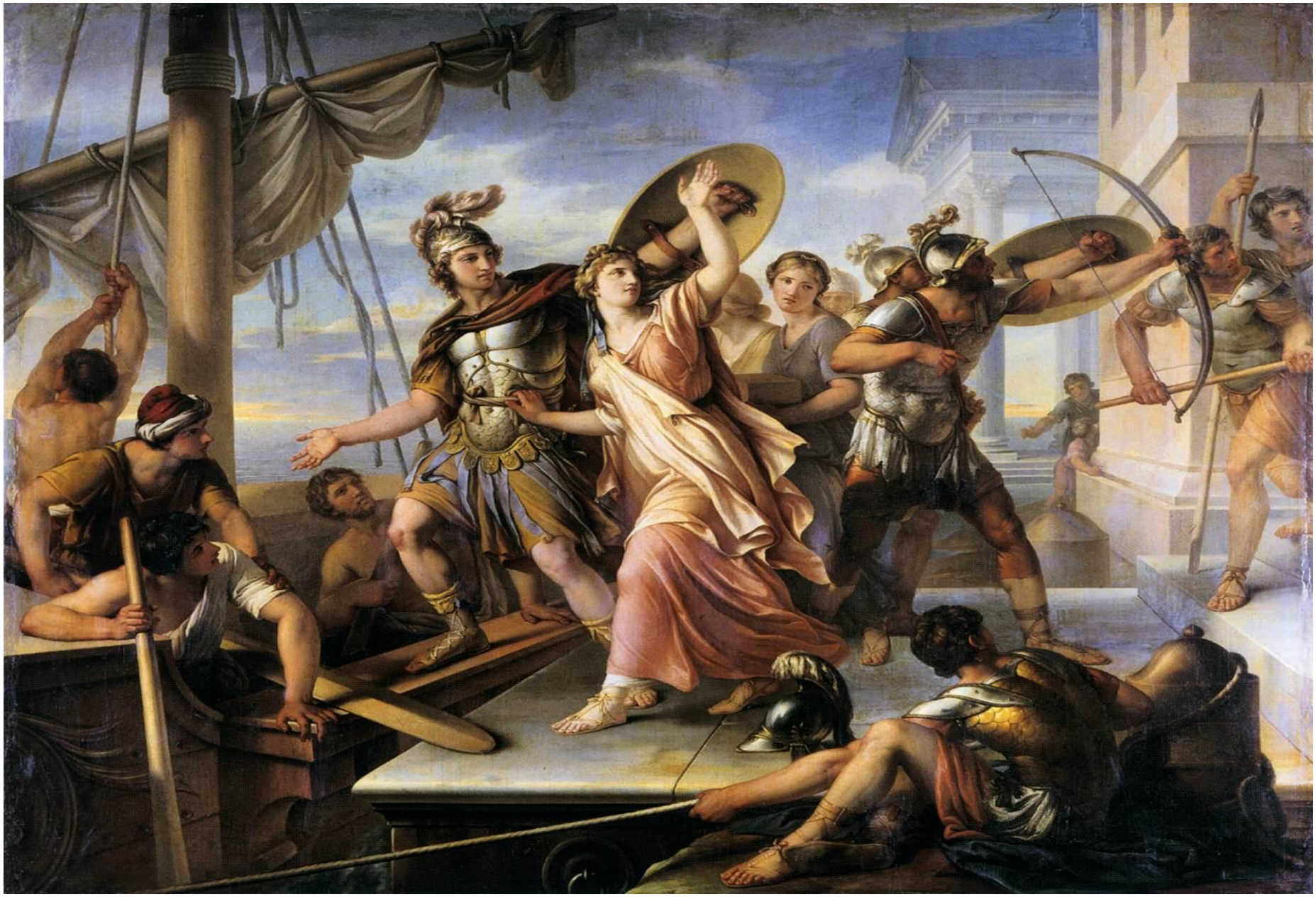

Греки собирают…

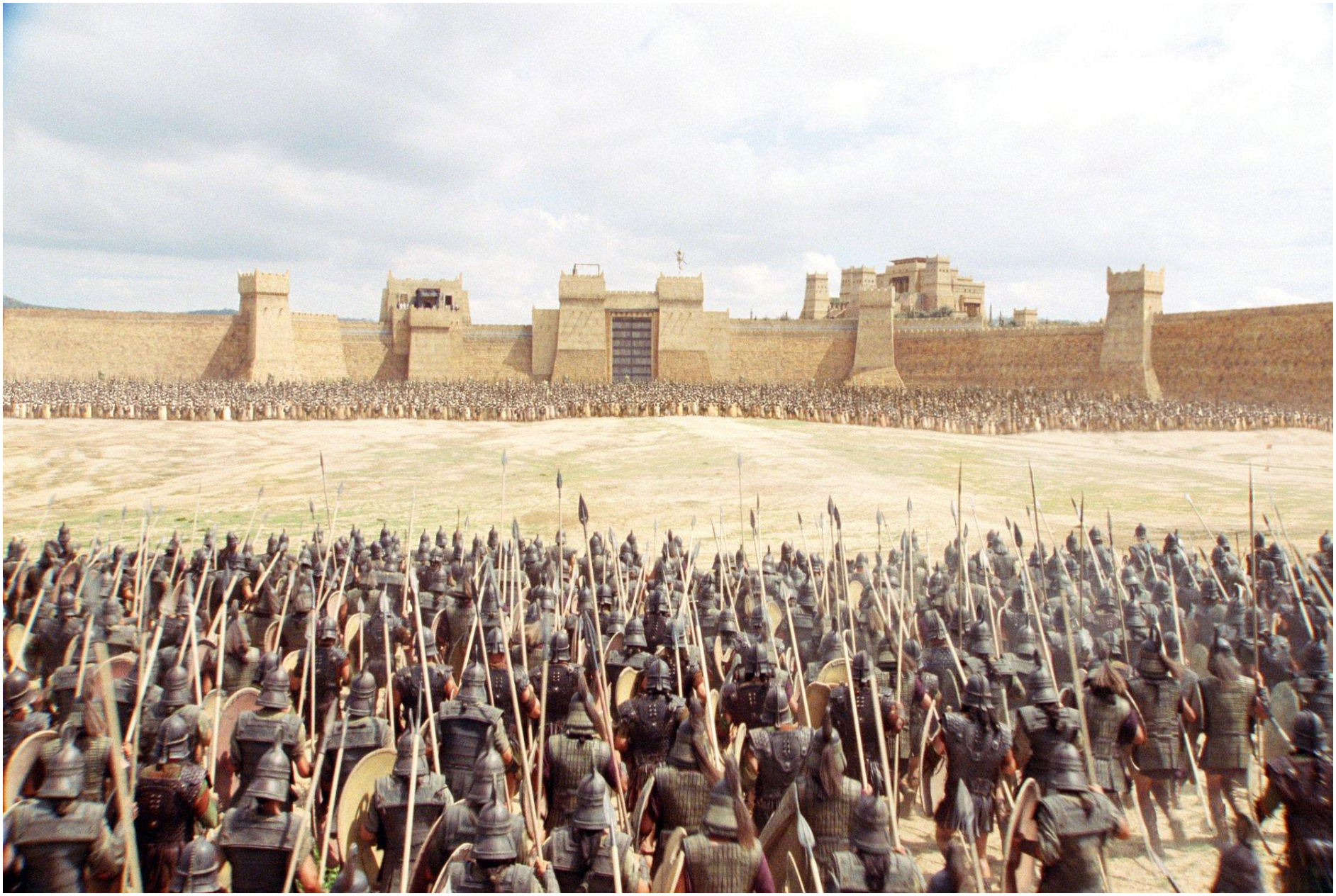

Поэма Гомера «Илиада».

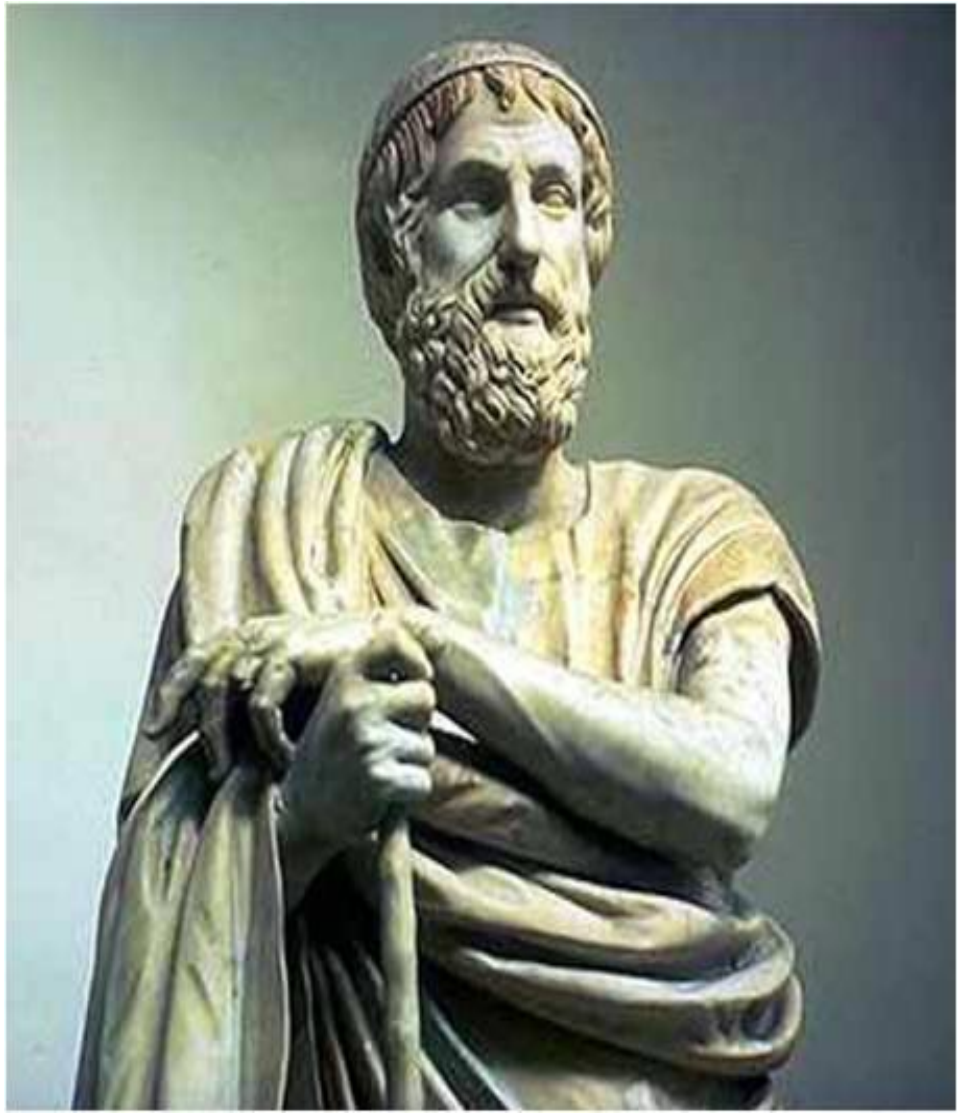

- **Составьте вопросы по пункту 1 п.26.**

Греки собираются на войну. Опишите чувства людей.

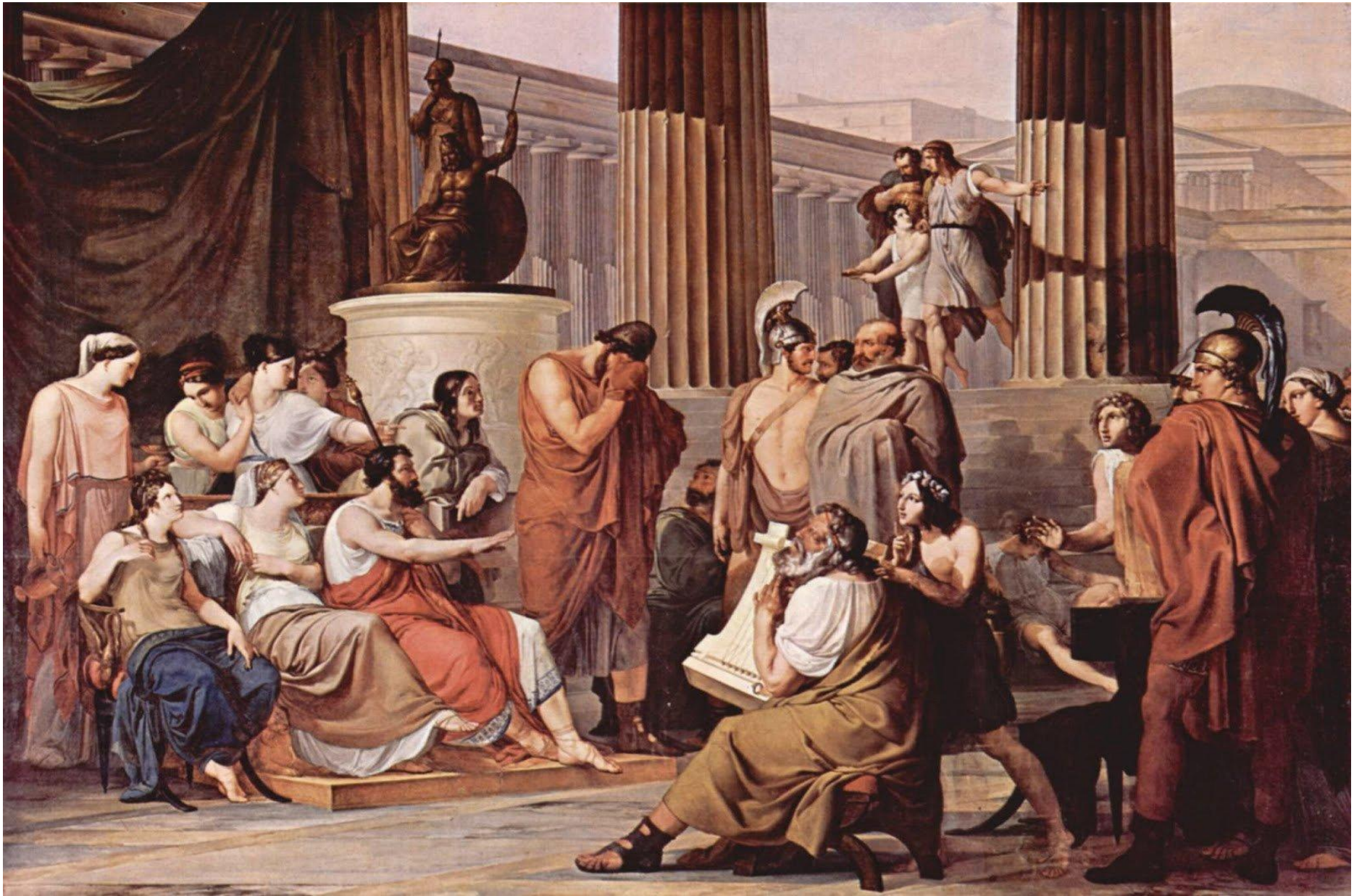

Кто это? Менелай Агамемнон

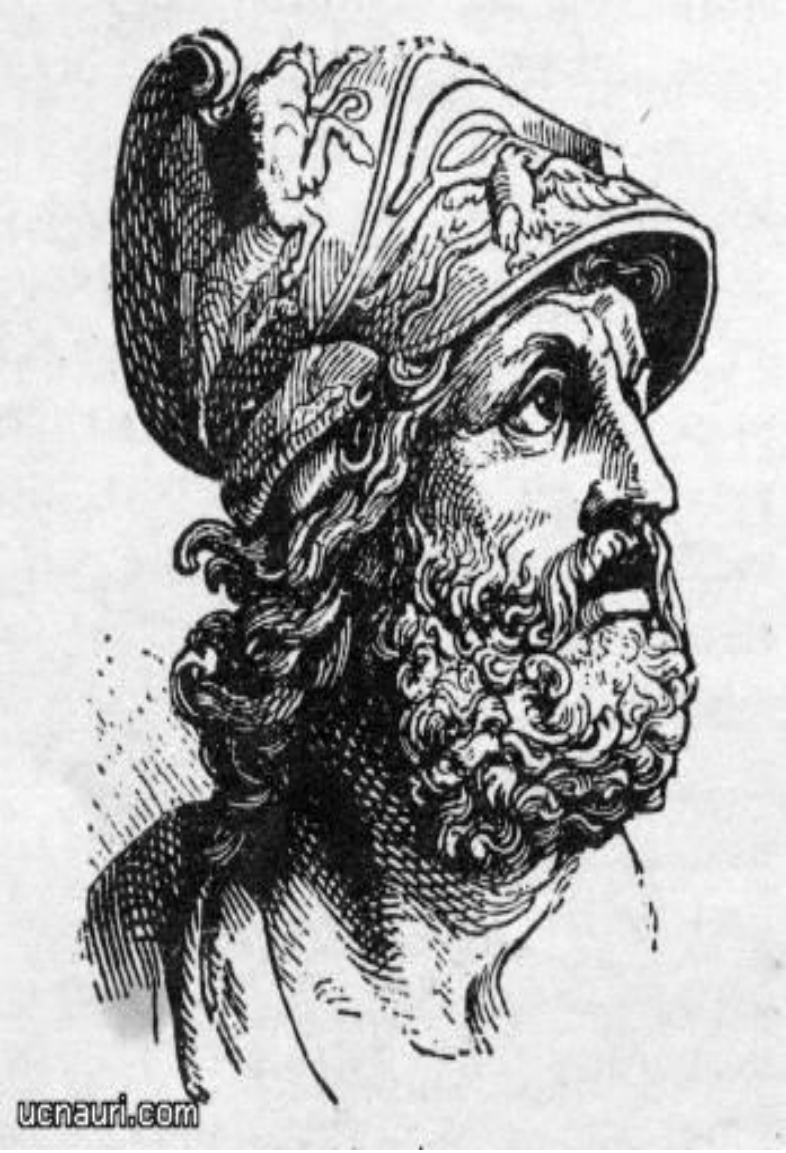

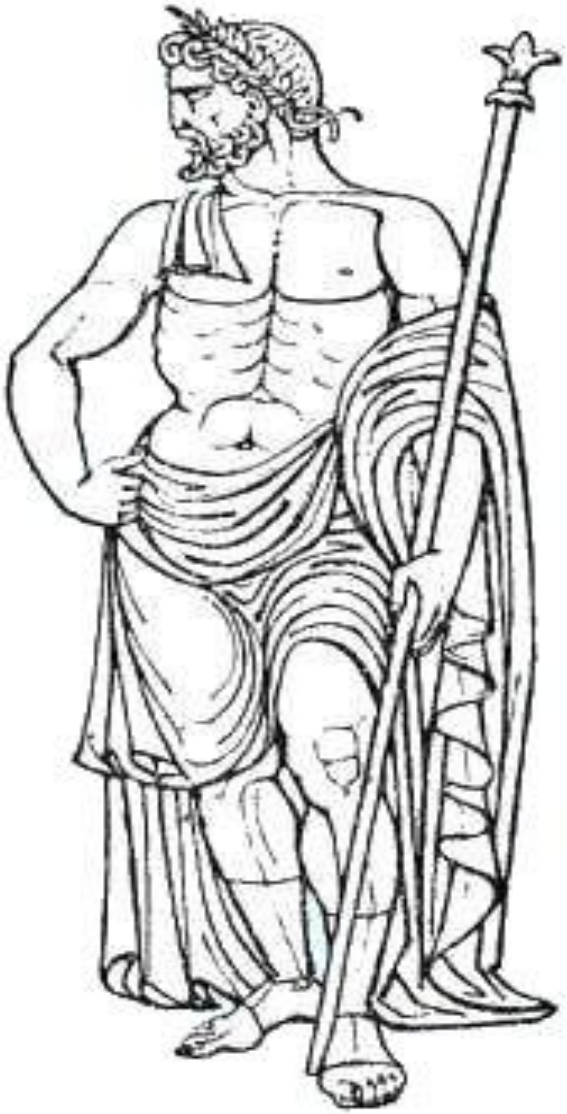

Одиссей

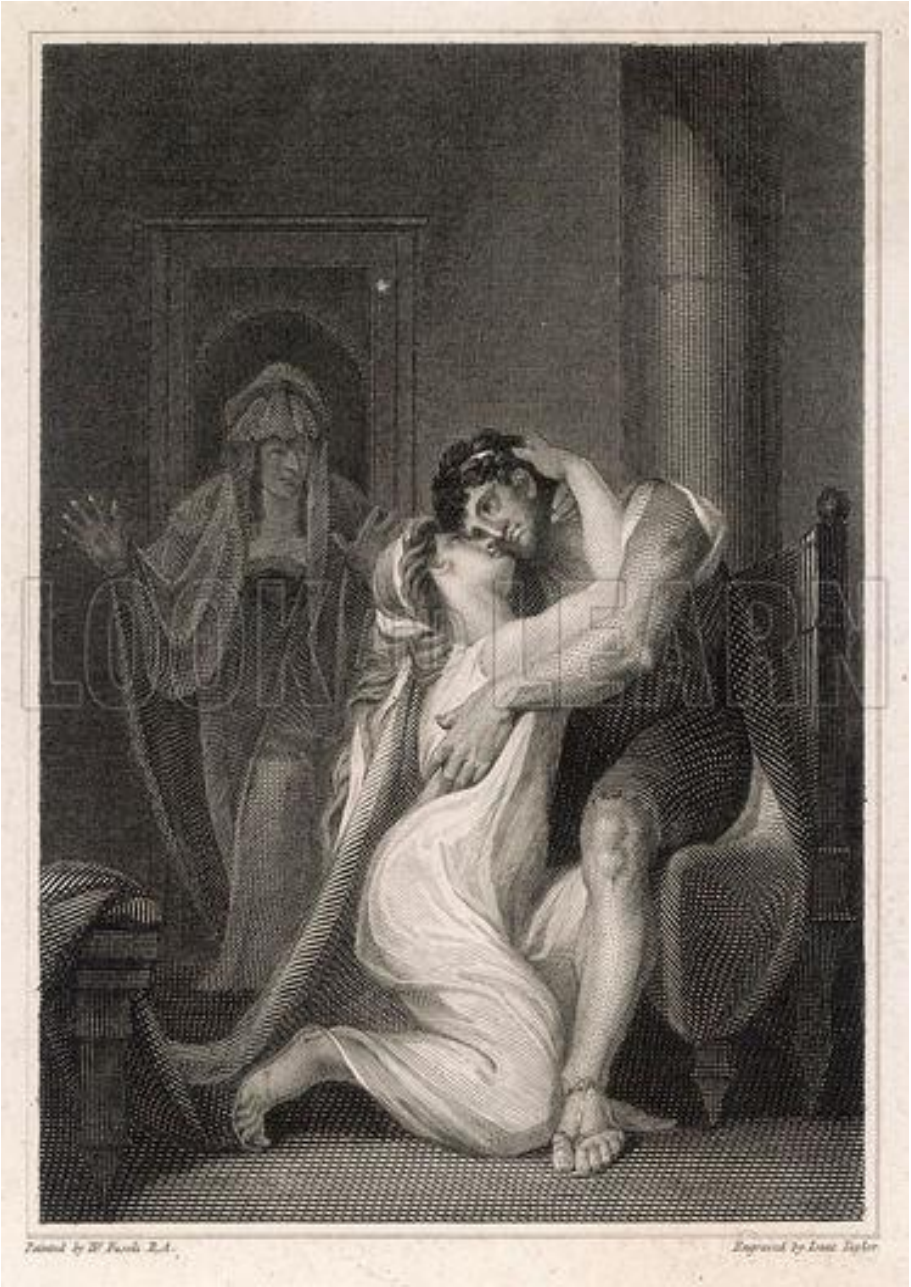

Гектор

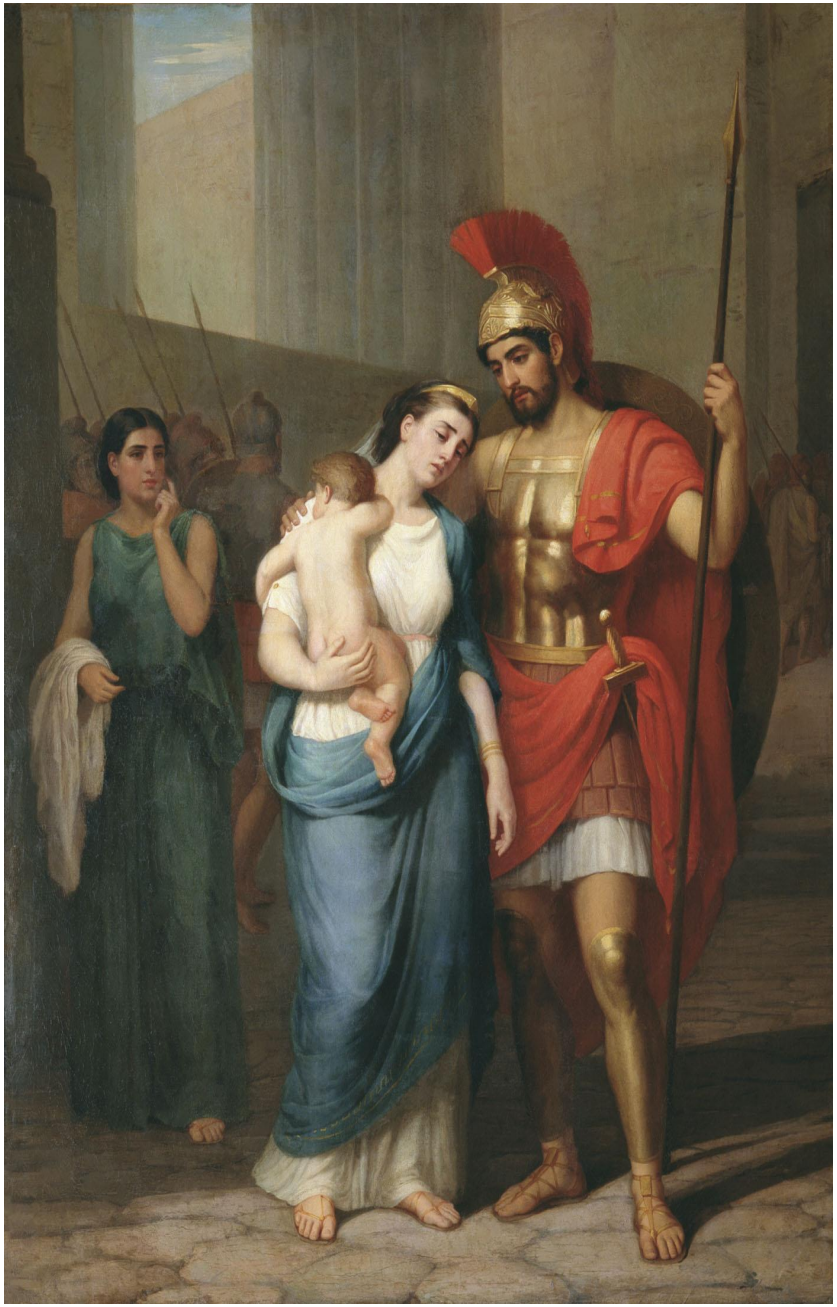

Что это?

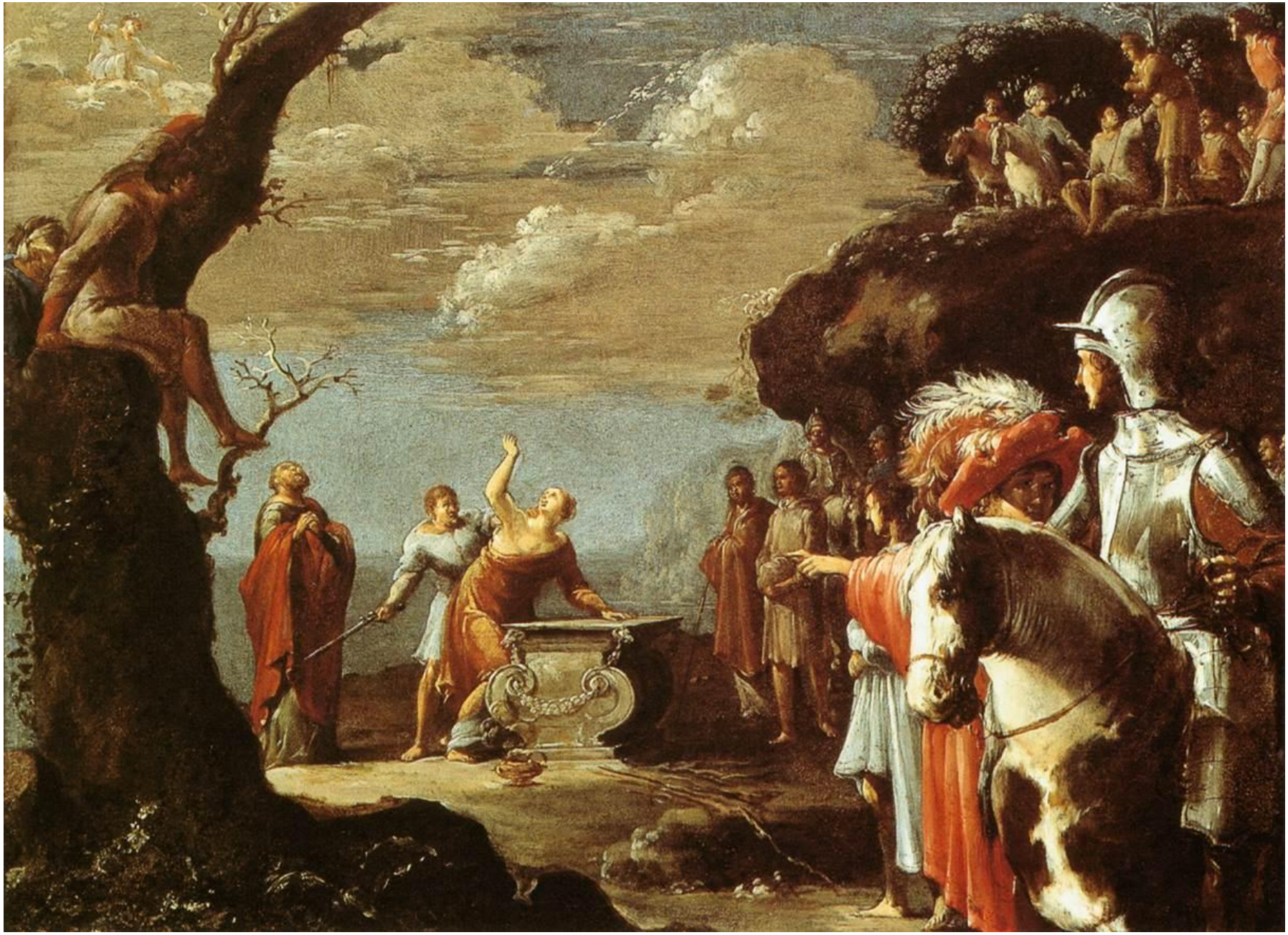

Расскажите о сражении троянцев с греками.

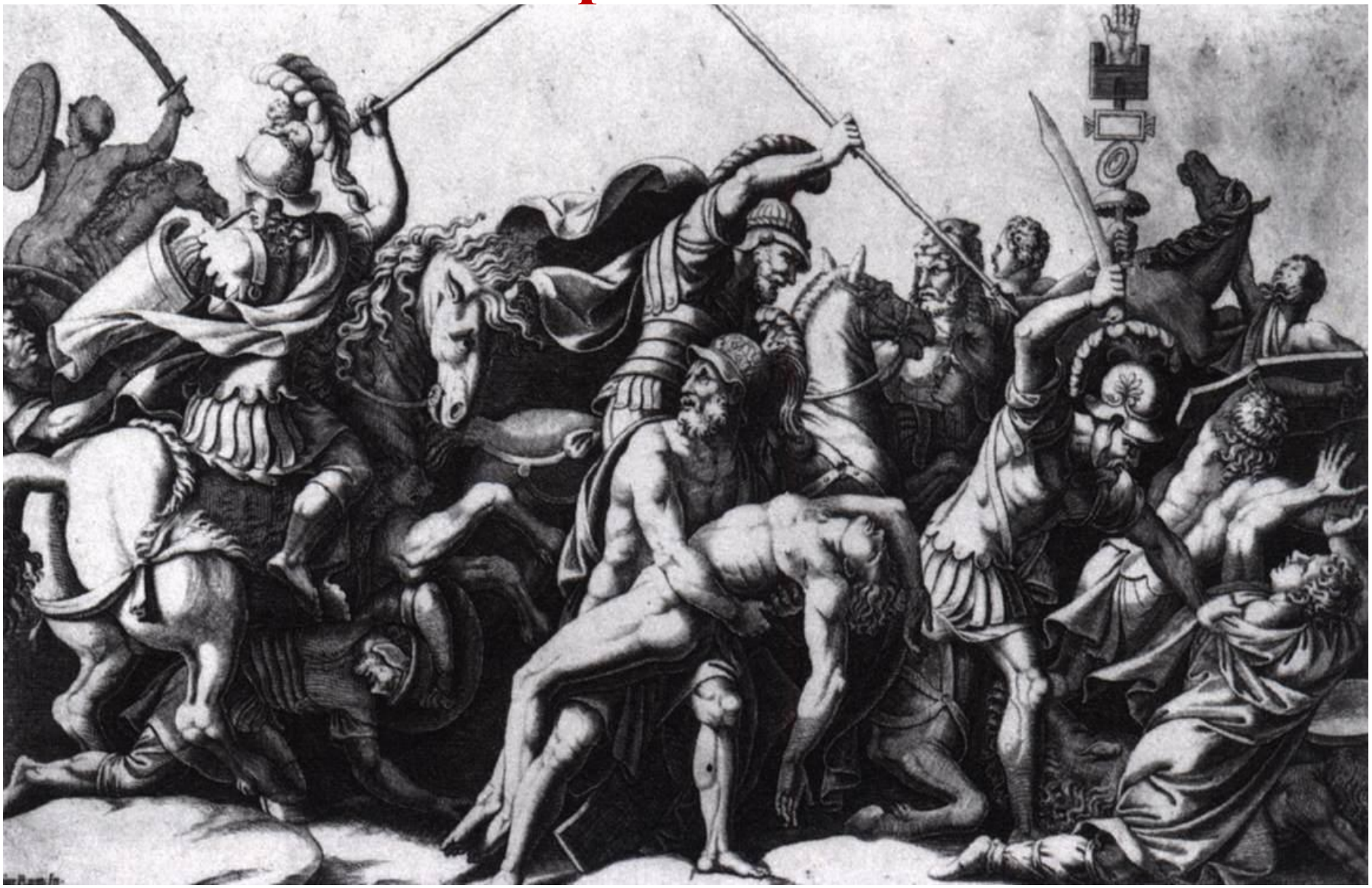

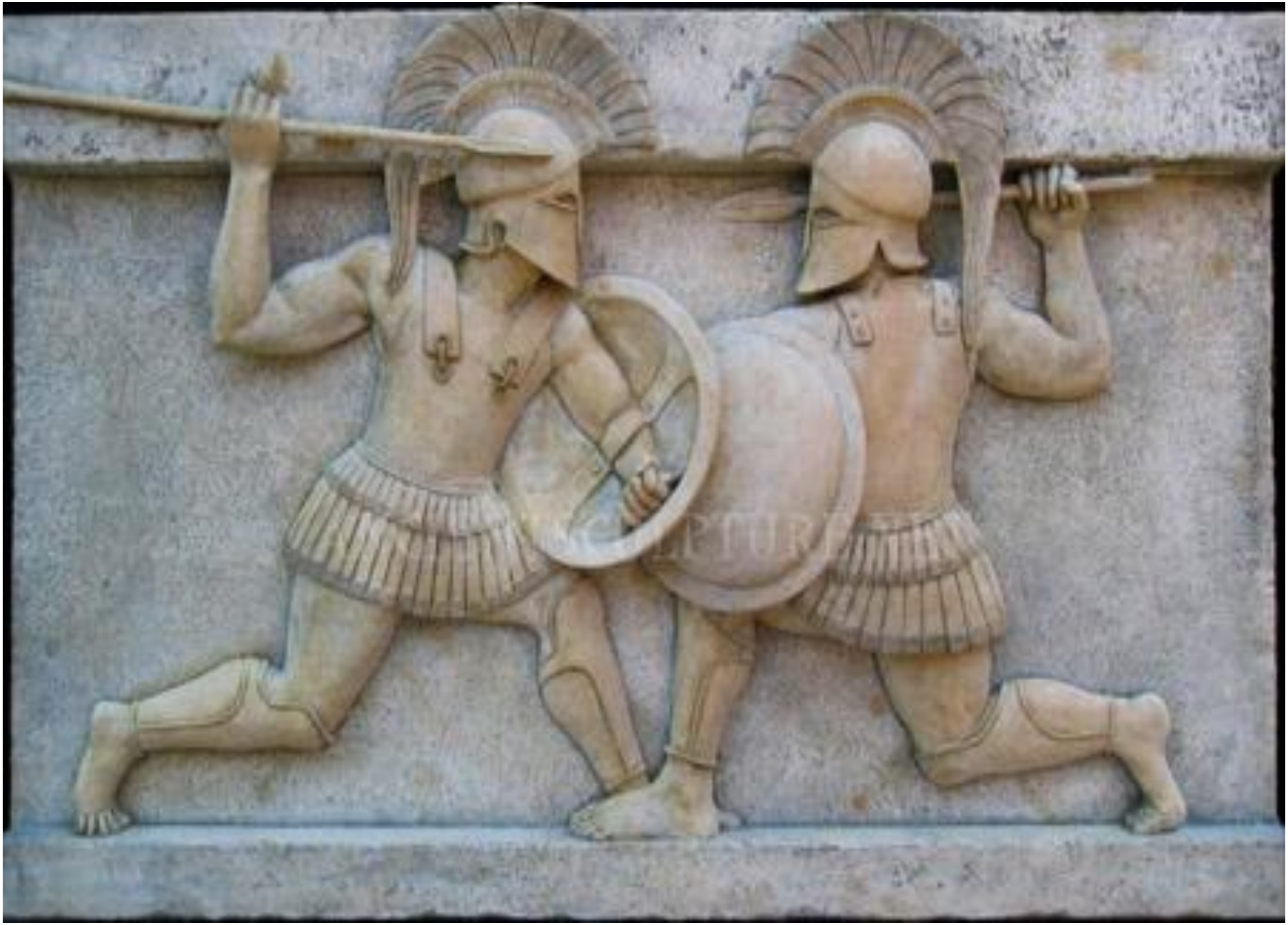

Продолжите. Афина подала копье Ахиллесу…

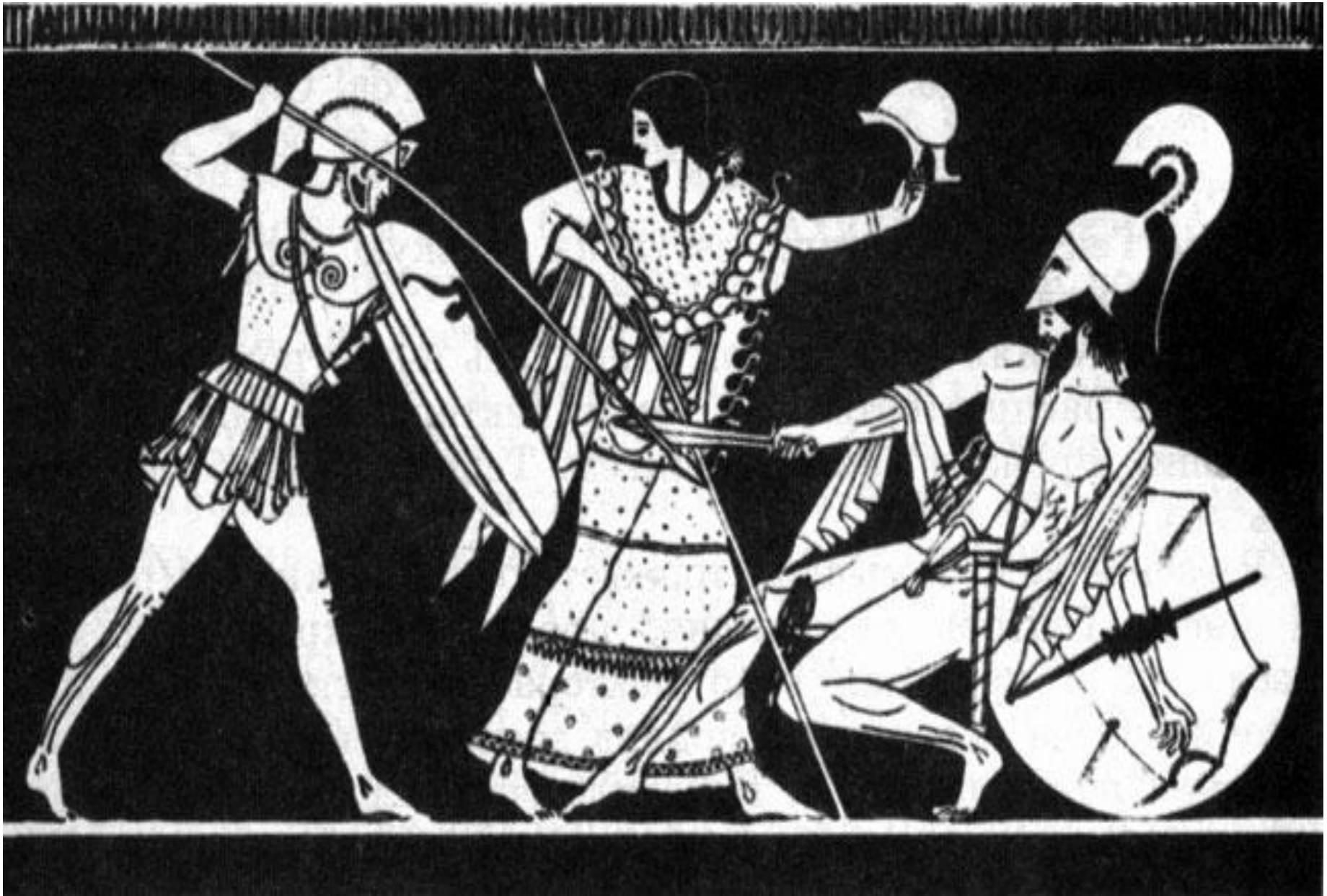

По полю быстролетные кони волокли Гектора…

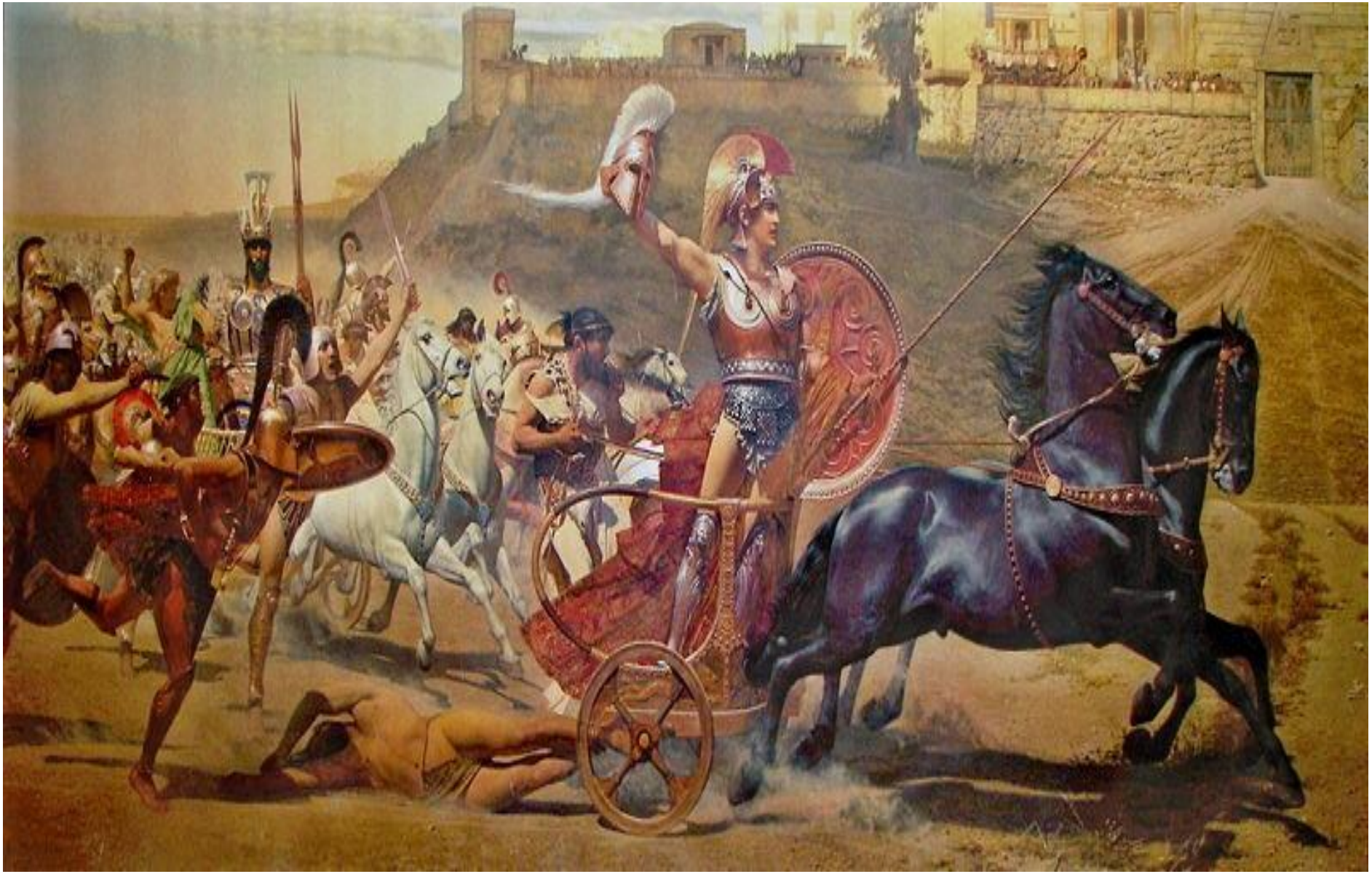

О чем просит убитый горем отец?

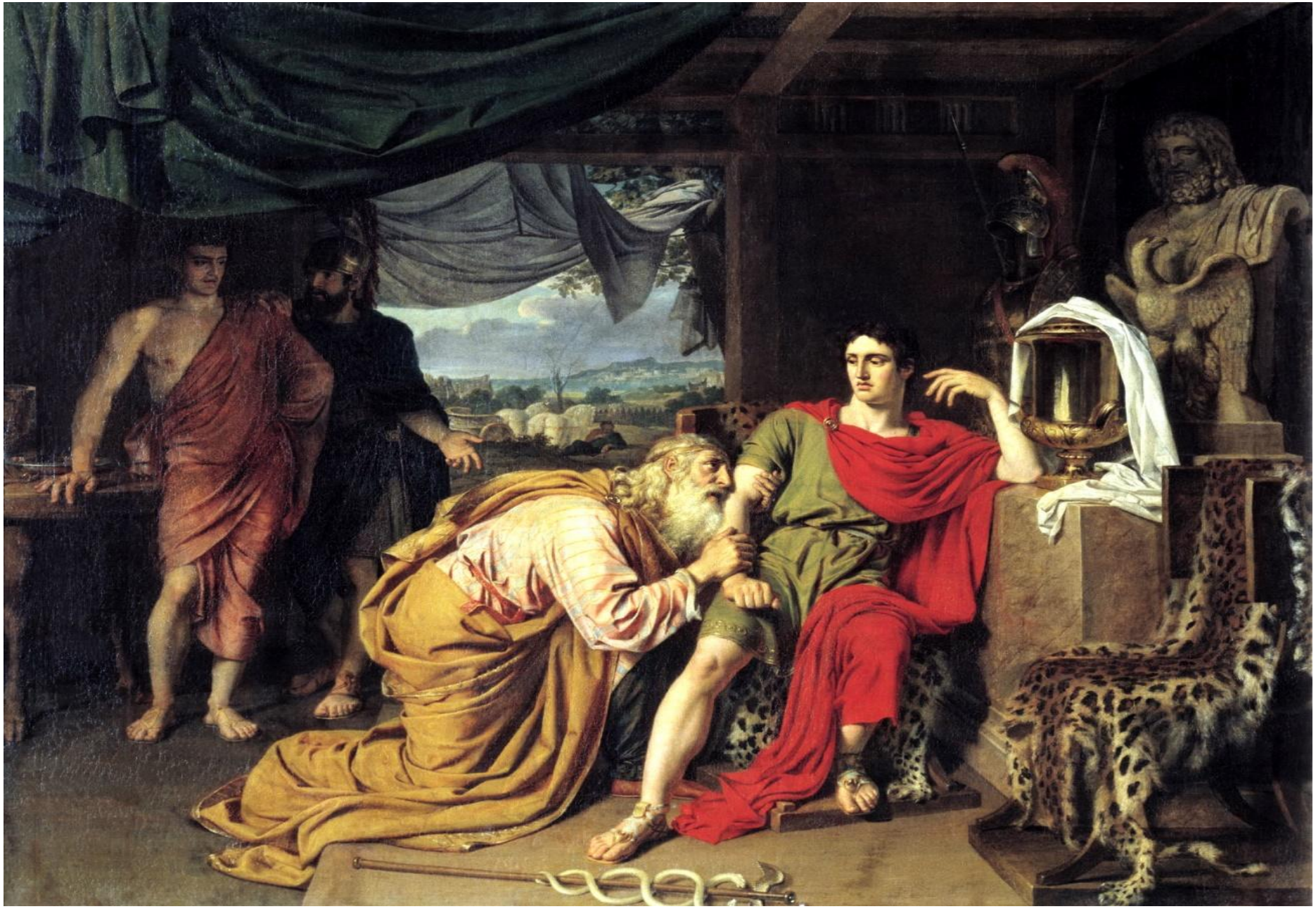

Что придумал Одиссей?

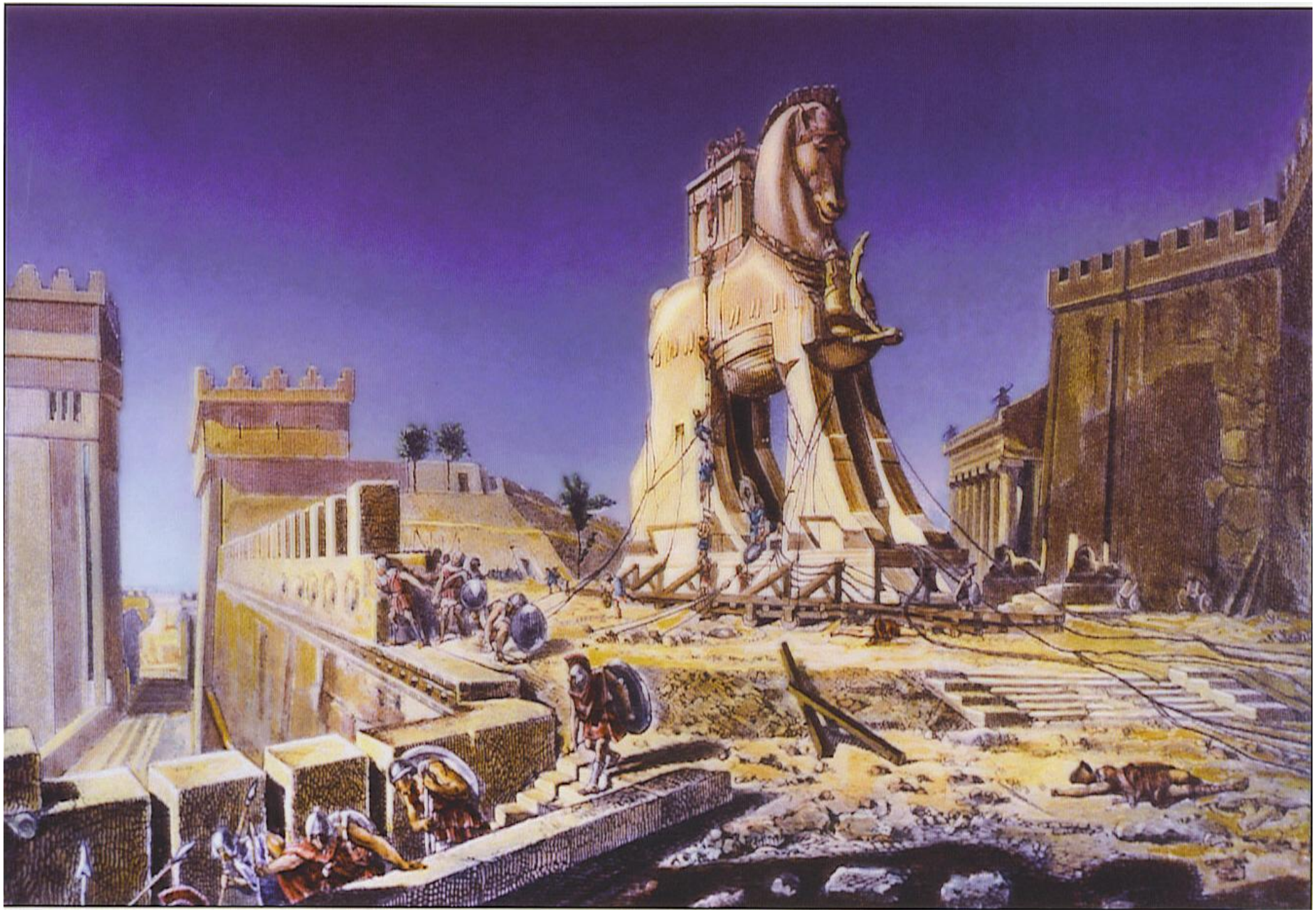

- **Справедливы ли упреки троянцев, утверждавших, что Парис навлек на Трою большую беду? Почему?**
- **Объясните выражение «ахиллесова пята», «троянский конь»**

Поэма Гомера «Одиссея»

- **Одиссей и его друзья десять лет скитались по морям, пытаясь добраться домой… В долгих странствиях погибли все корабли и все его спутники… Выброшенного на берег, его нашла дочь царя Алкиноя Навсикая, и открыл им Одиссей свою историю…**

Расскажите эту историю…

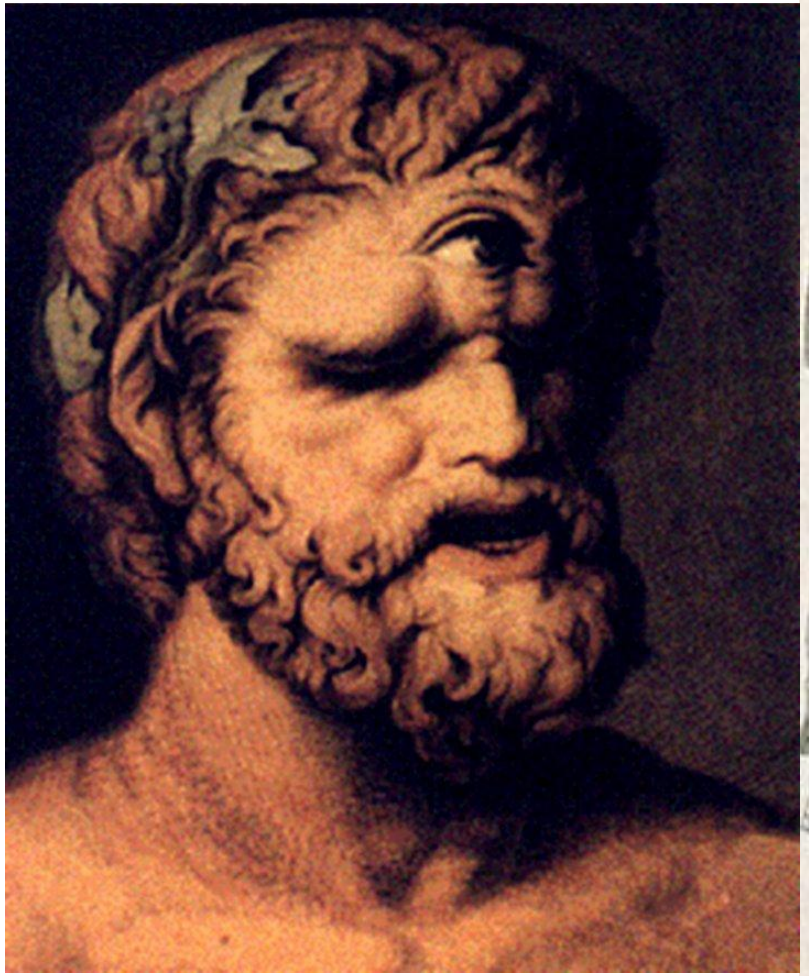

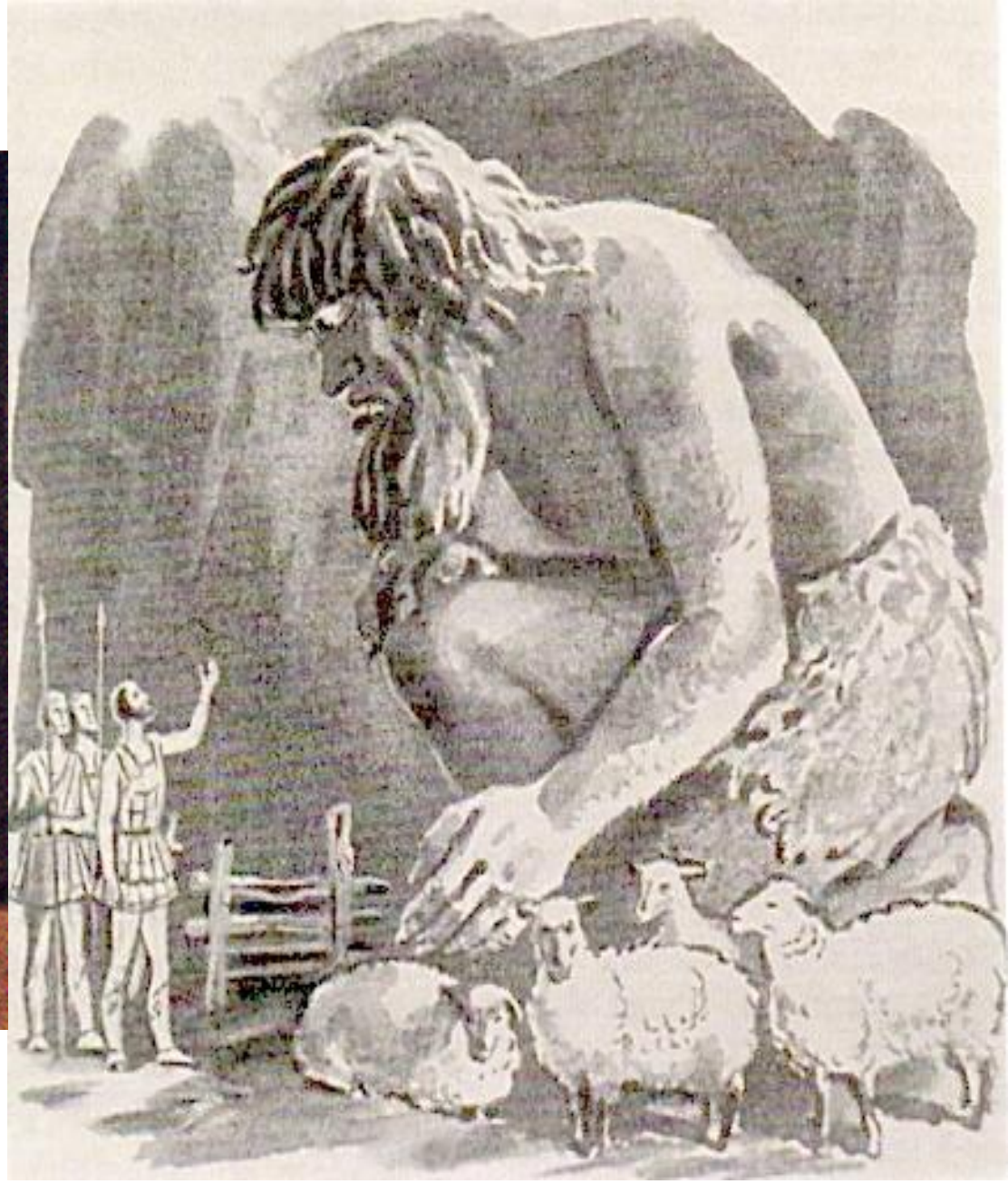

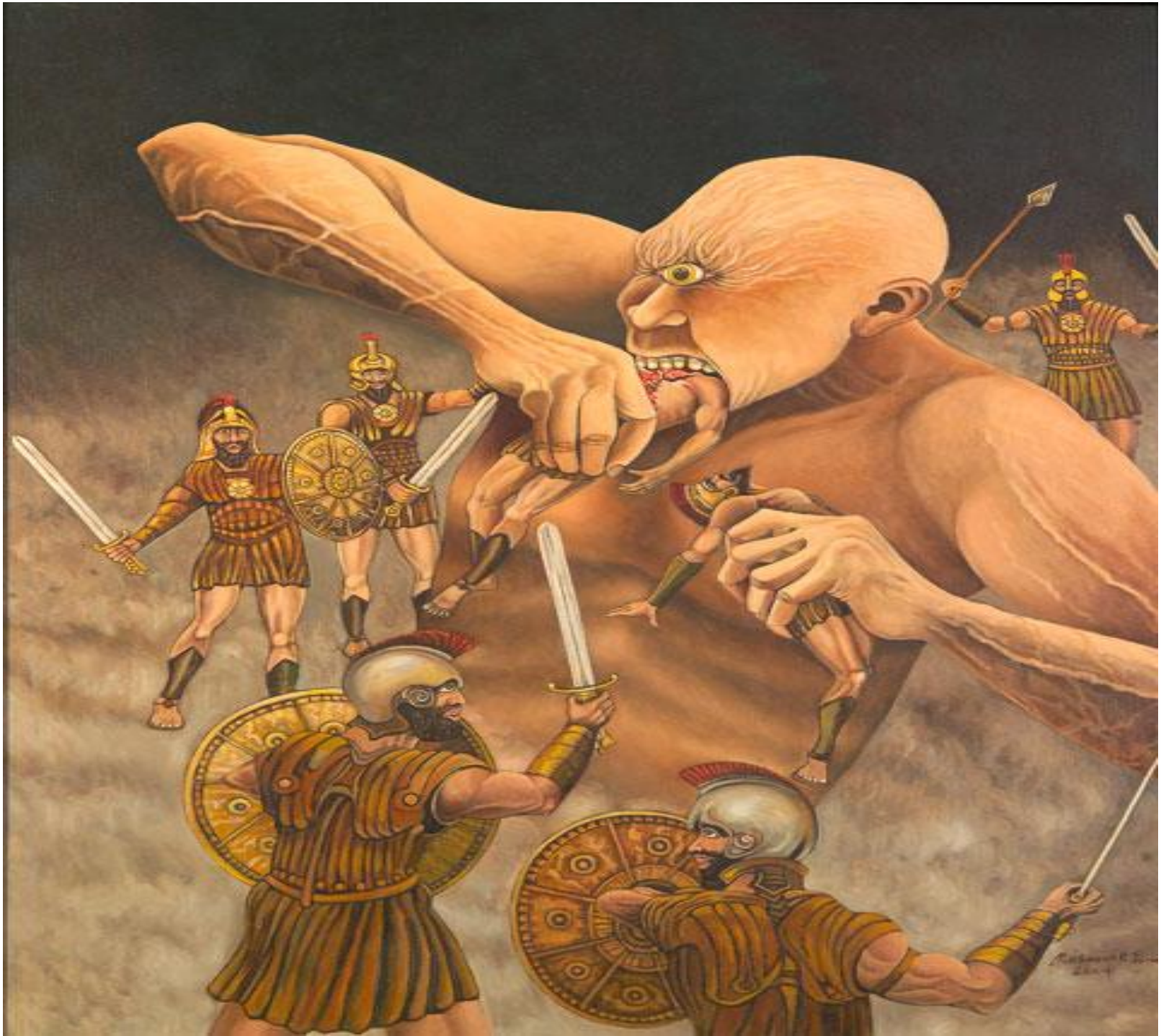

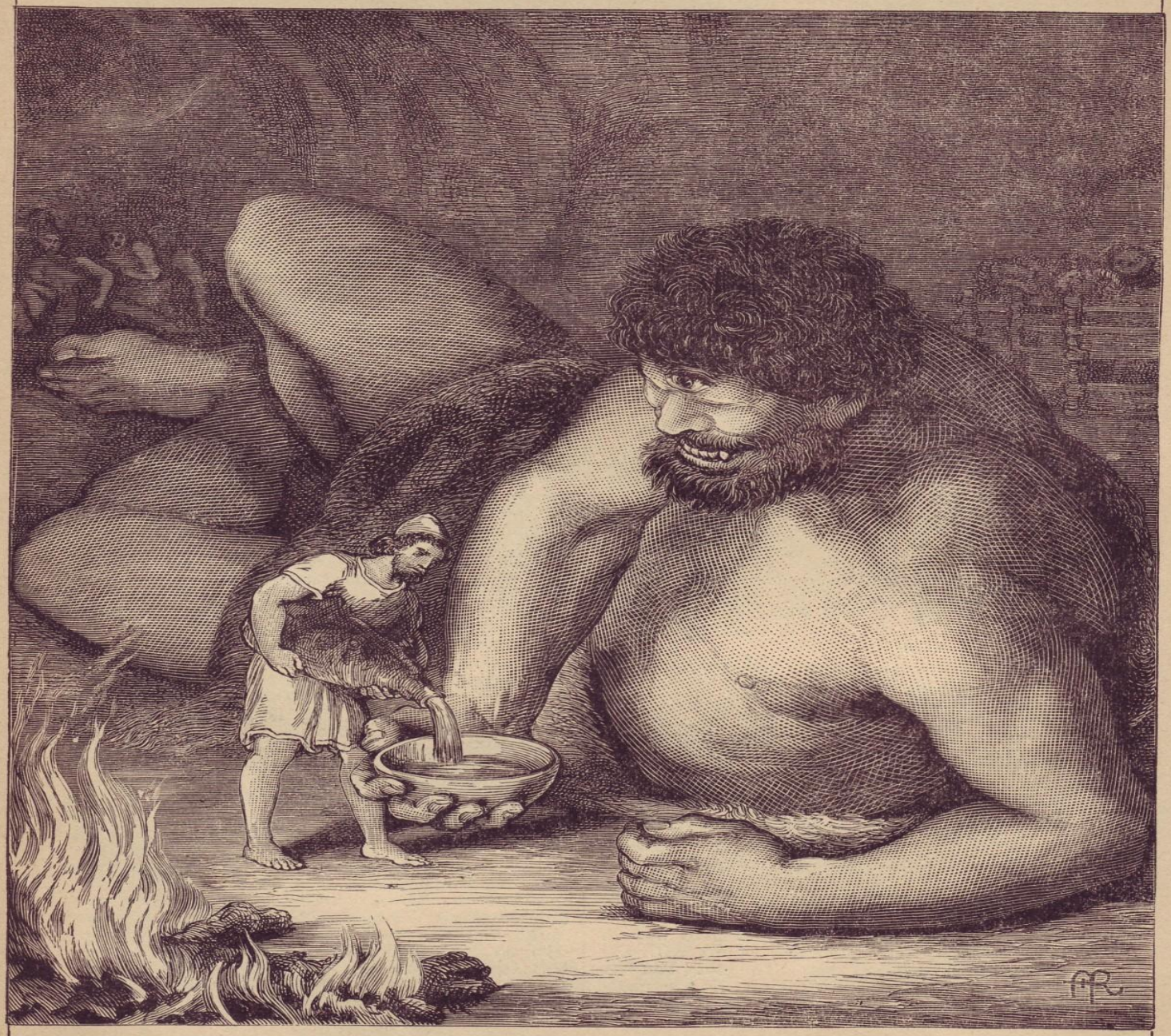

Ulysses pouring out Wine into the Giant's Bowl.

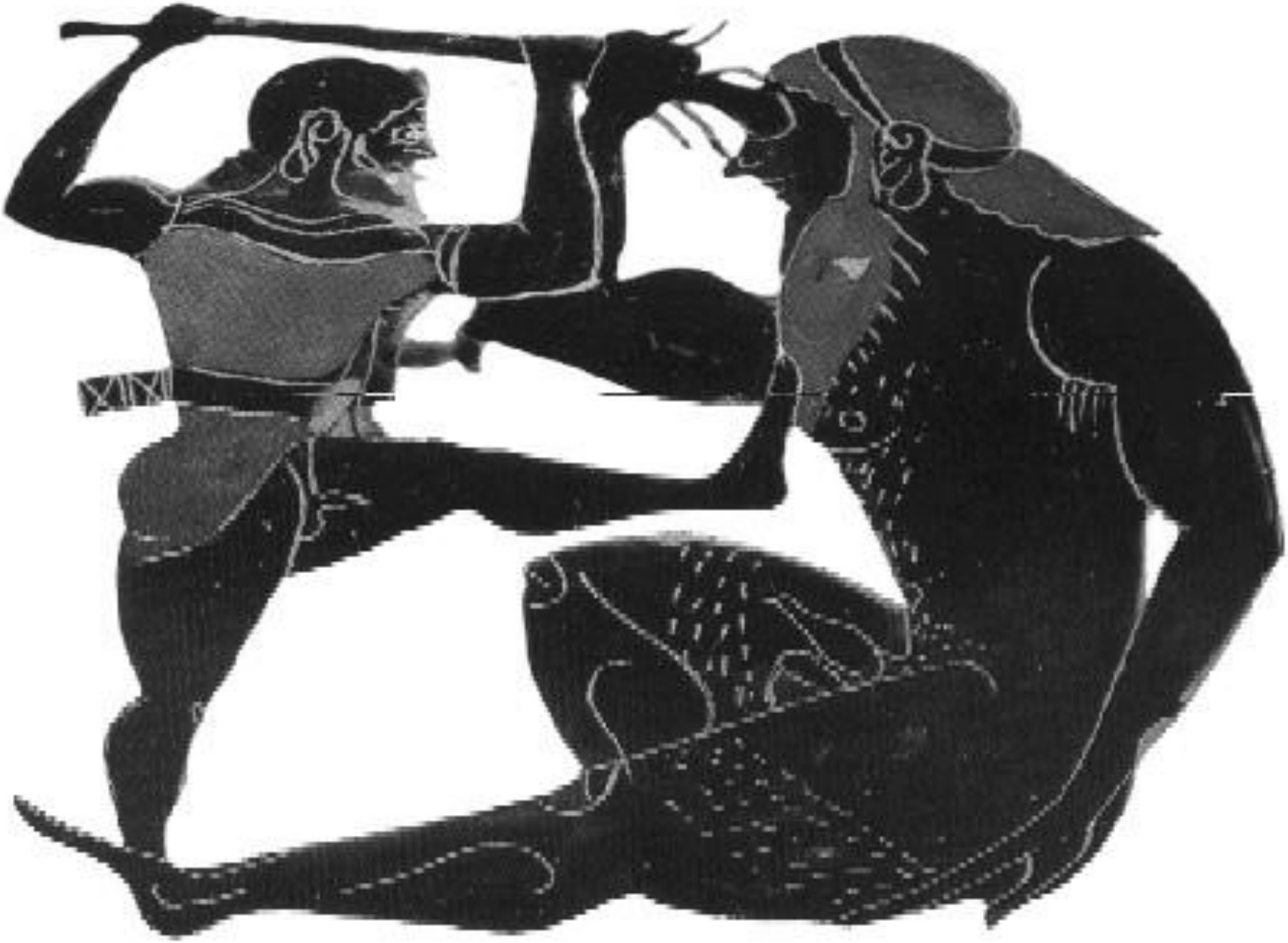

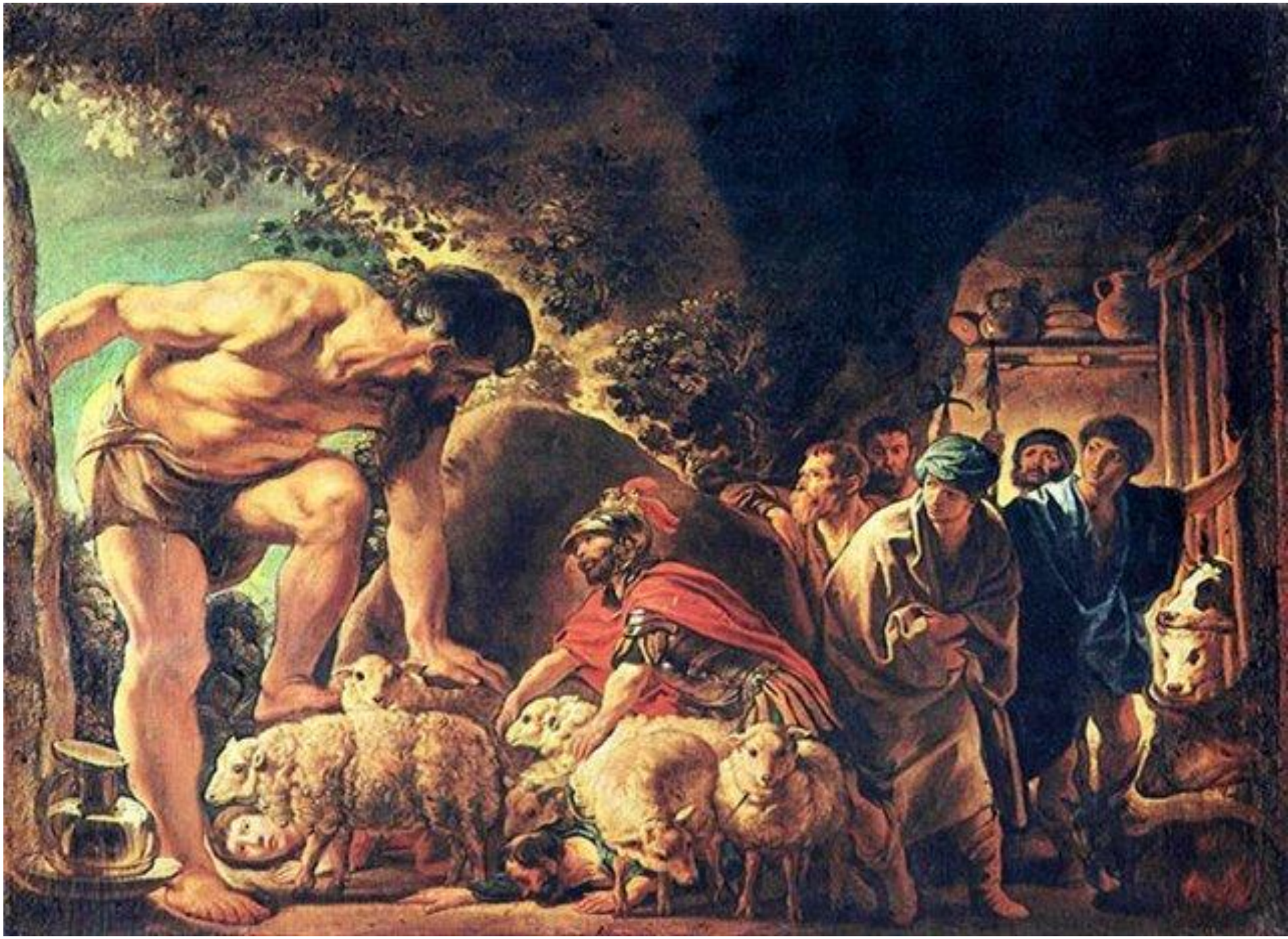

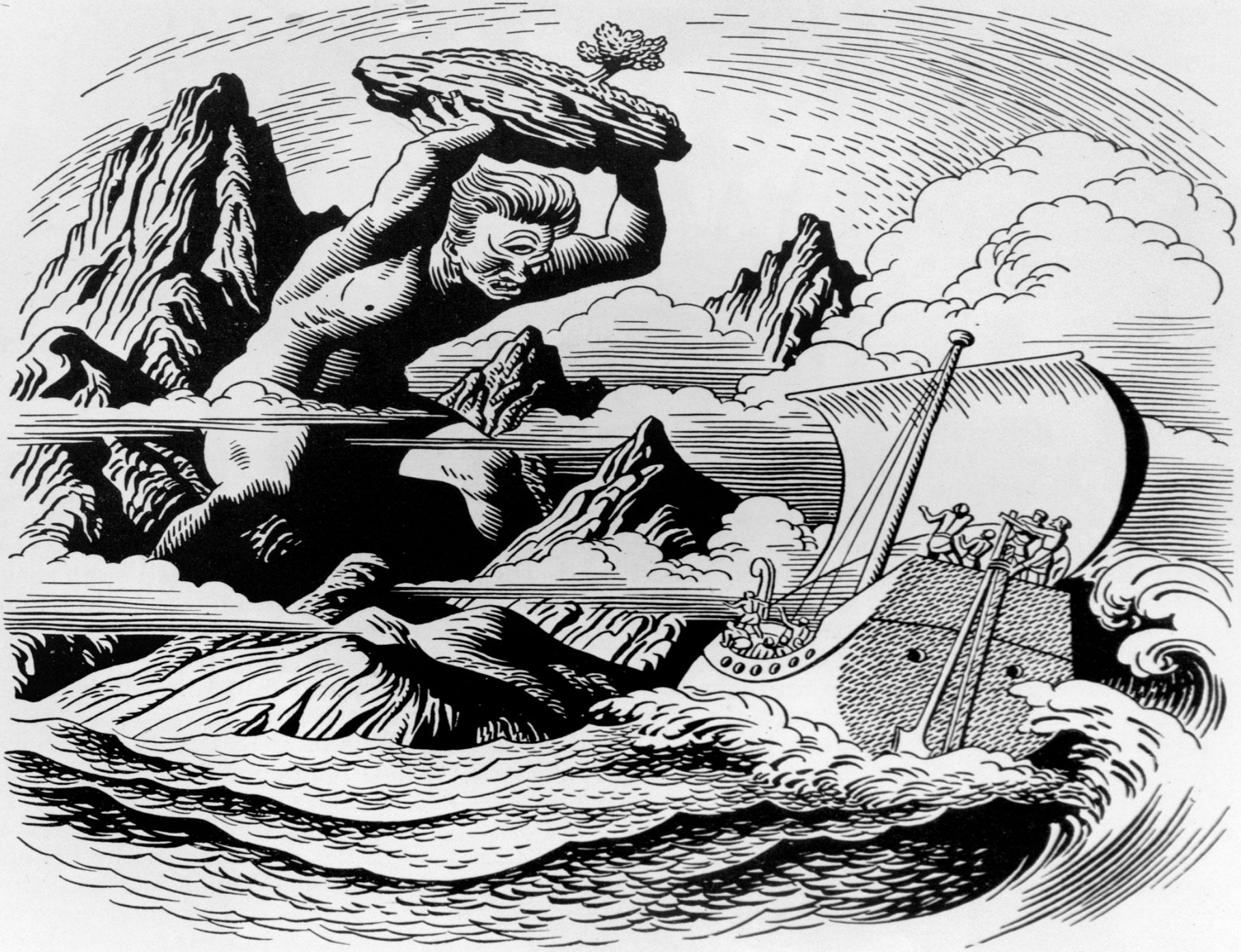

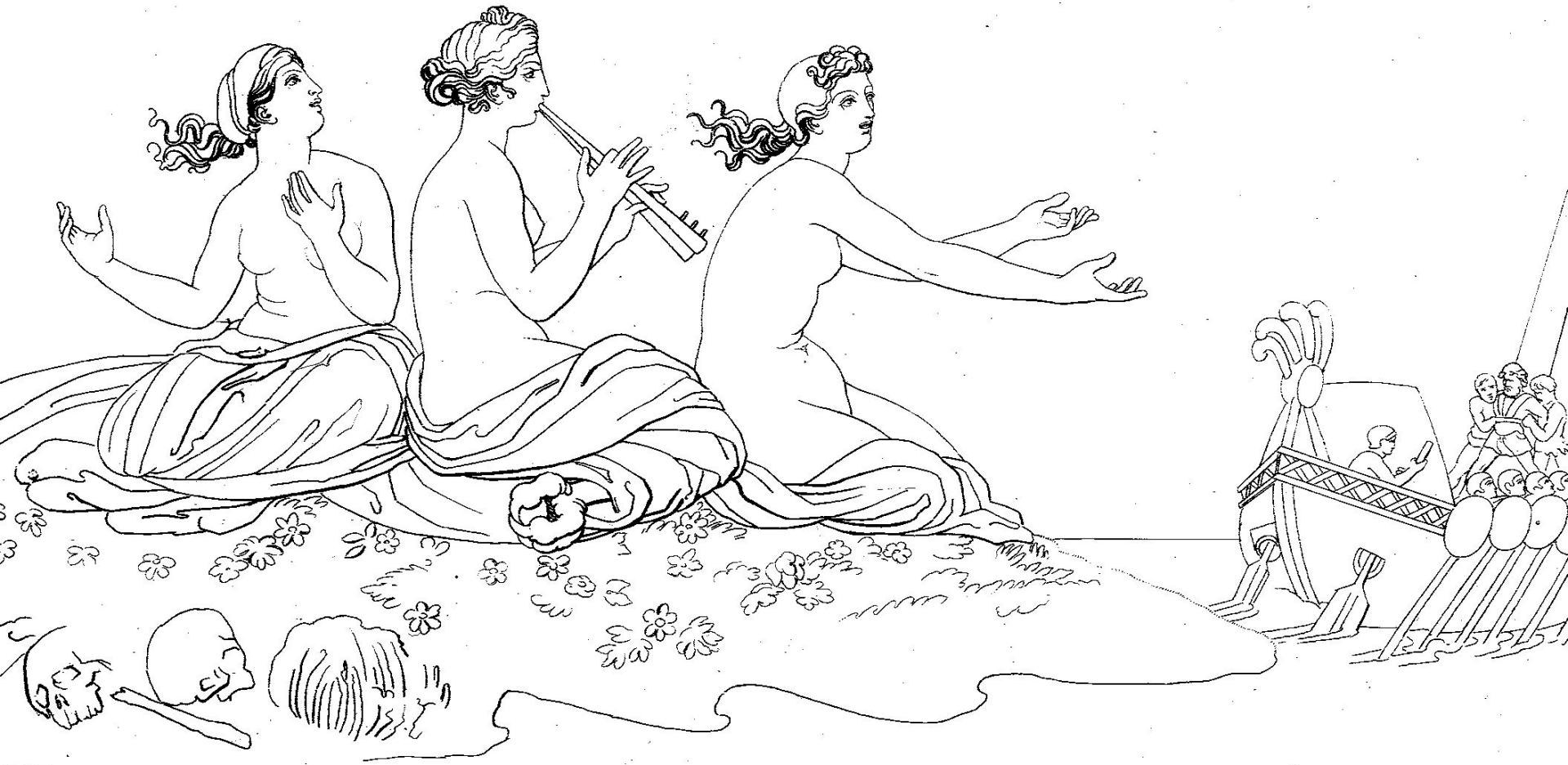

laxman inv. Reveil s

Les Syrènes, cherchent par leurs chants à attirer Ulysse près d'elles.

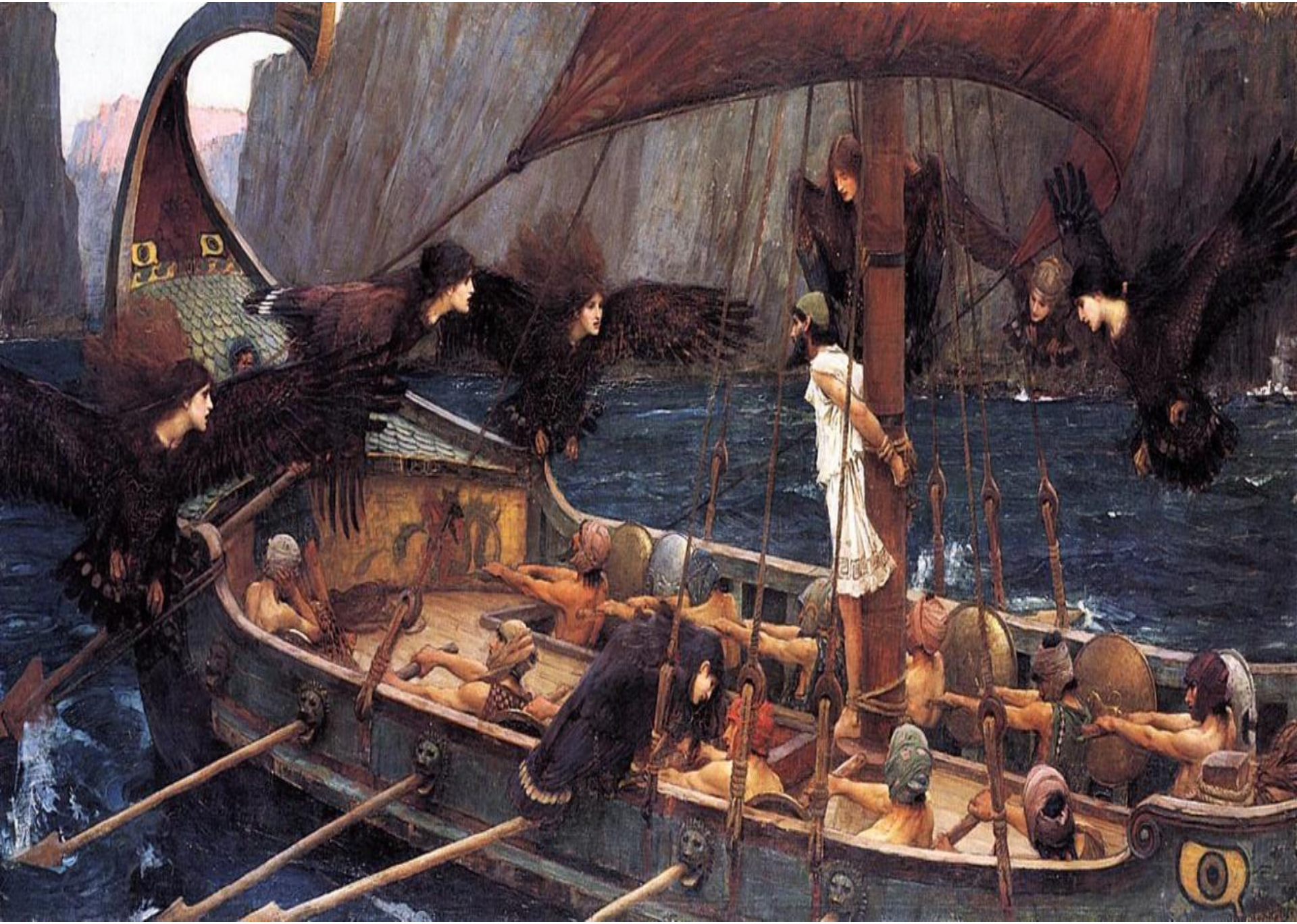

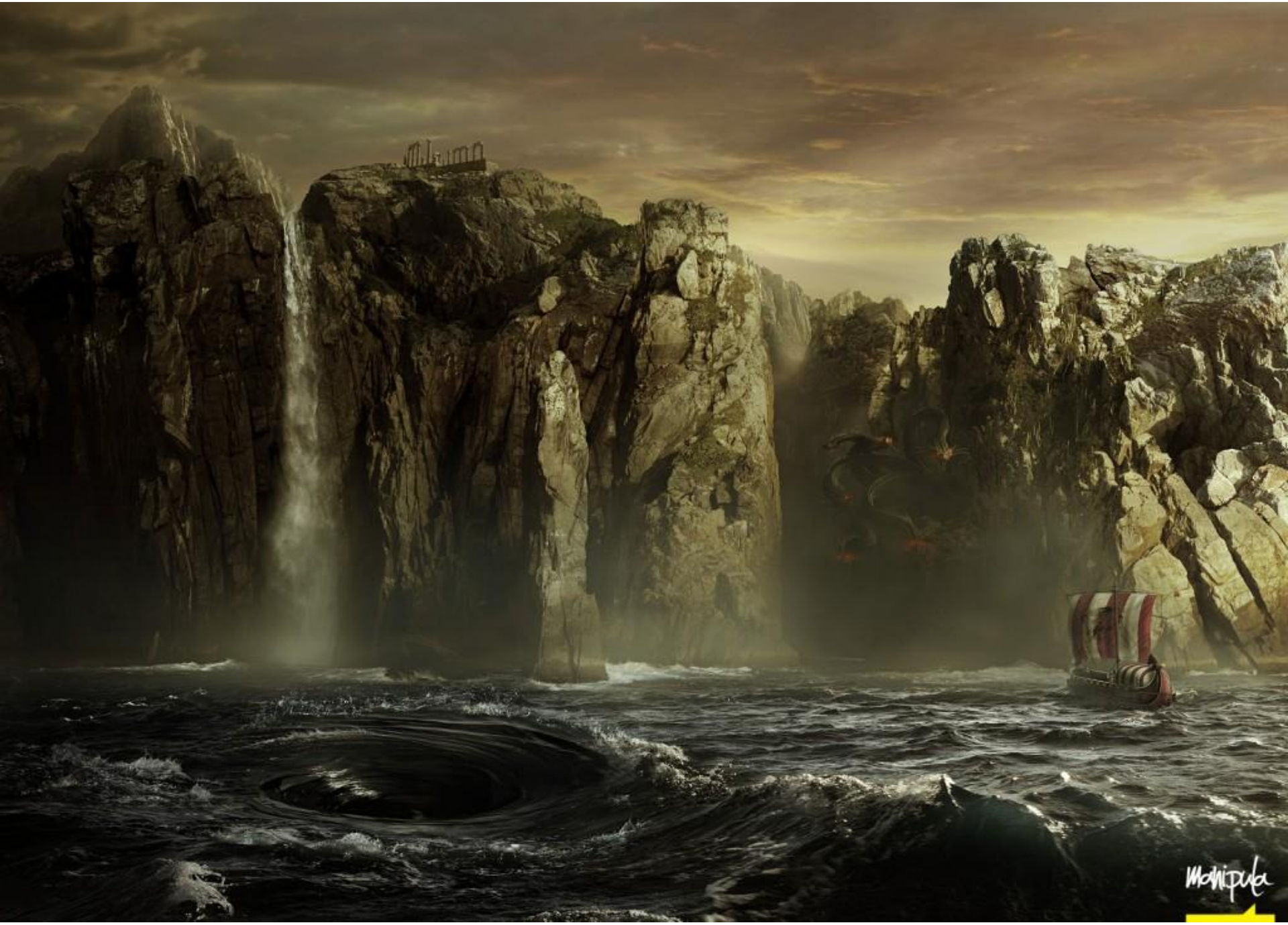
manipula

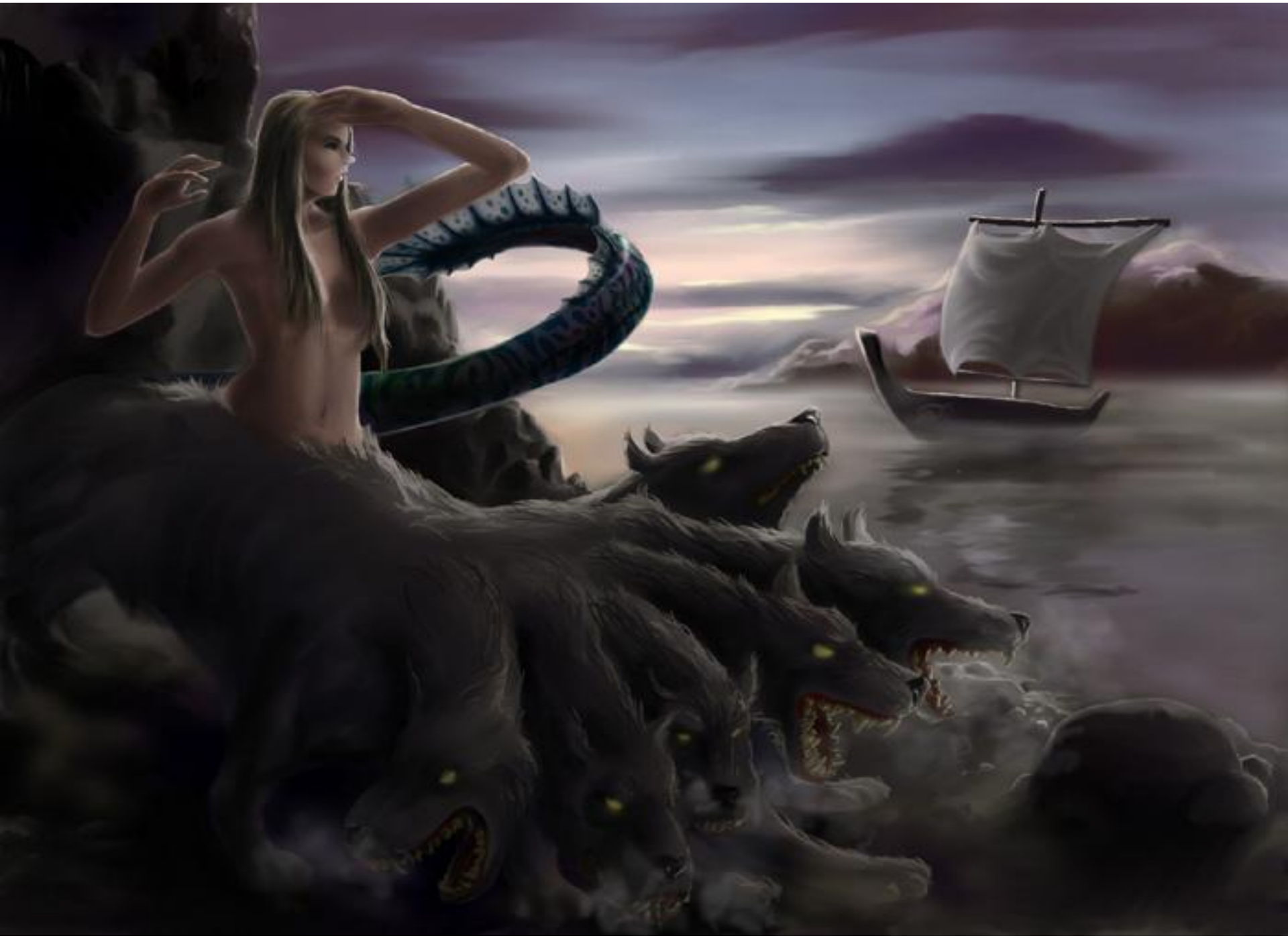

Алкиной снарядил для Одиссея корабль, и тот отправился домой, а там…

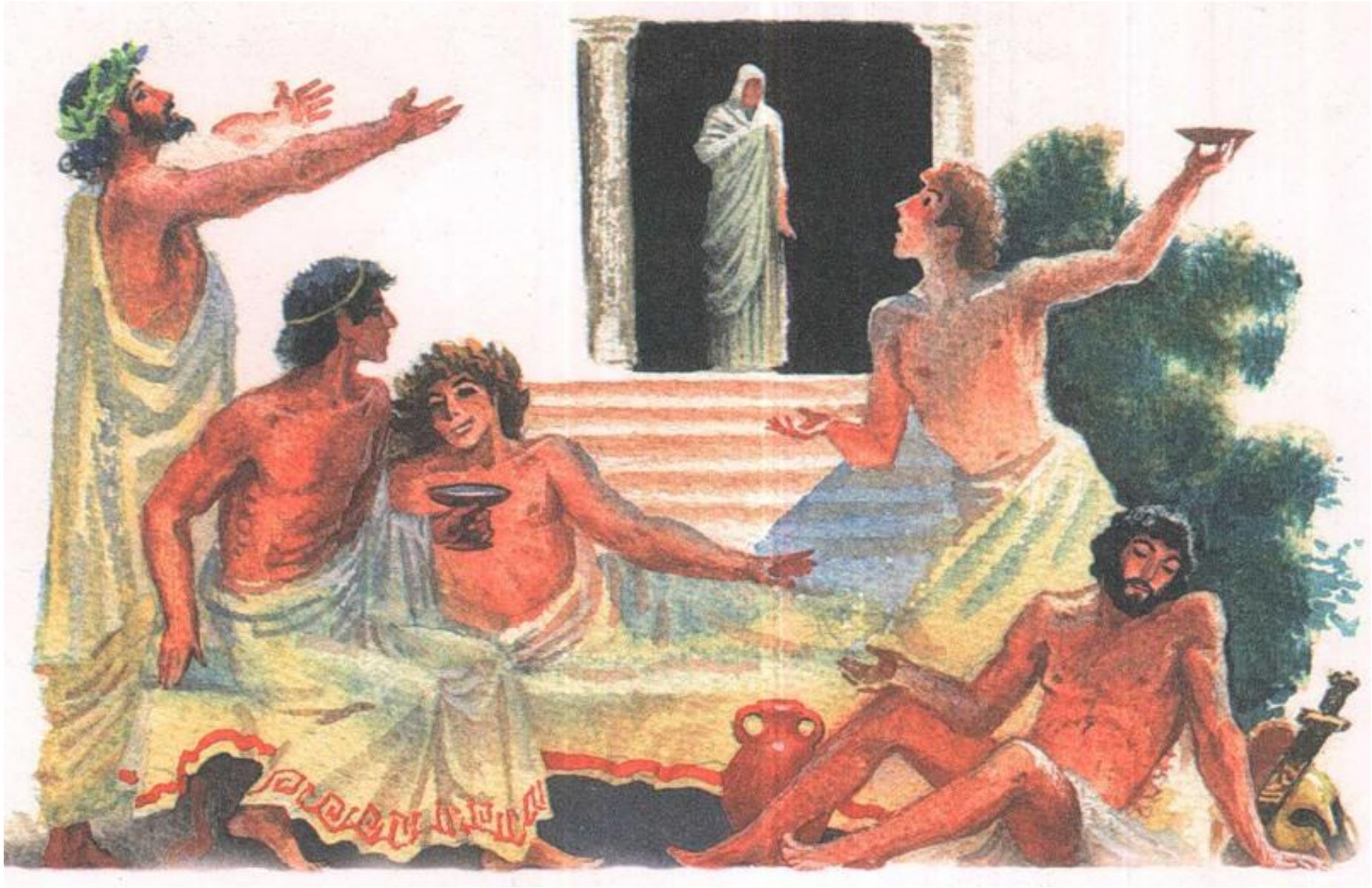

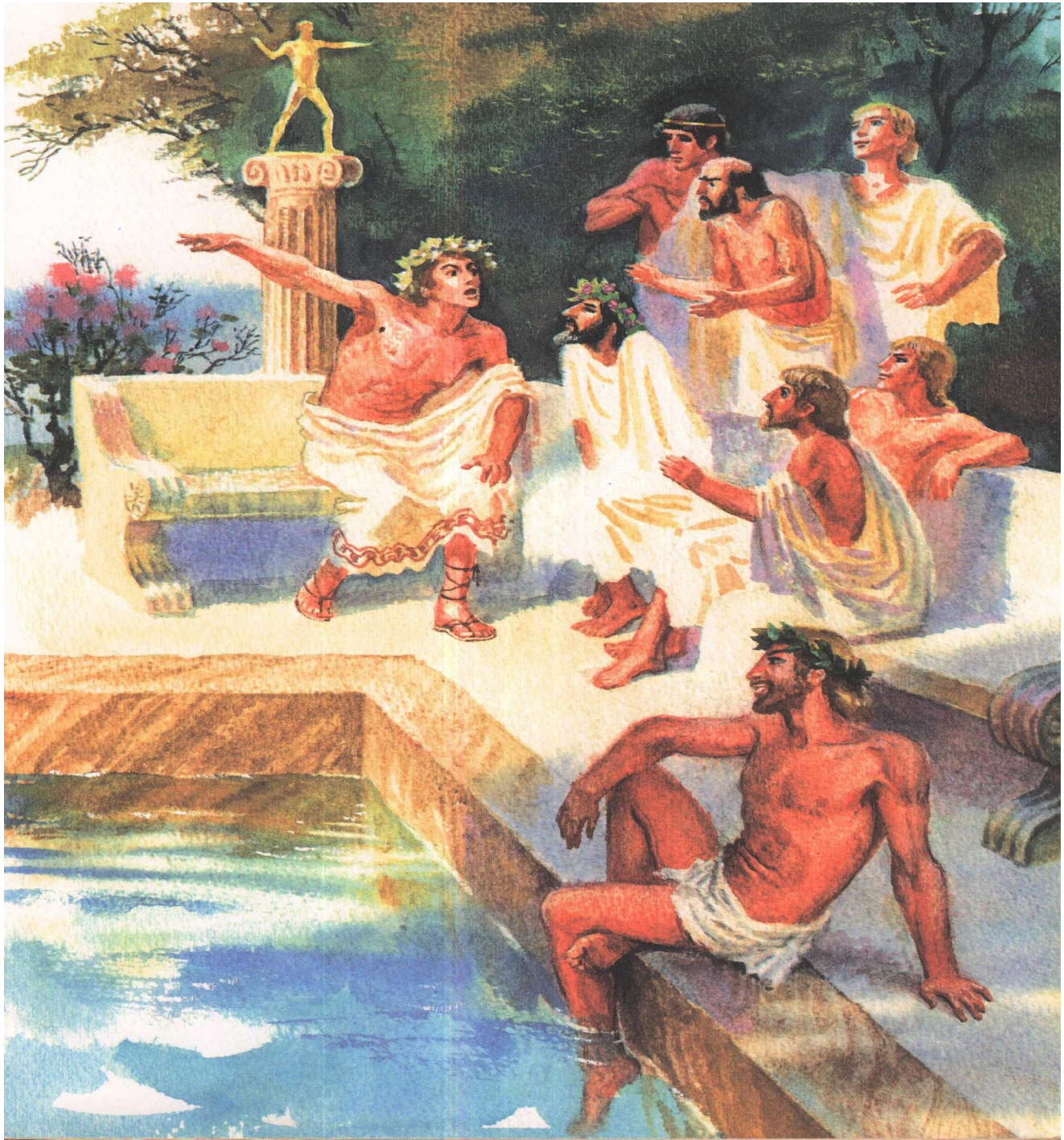

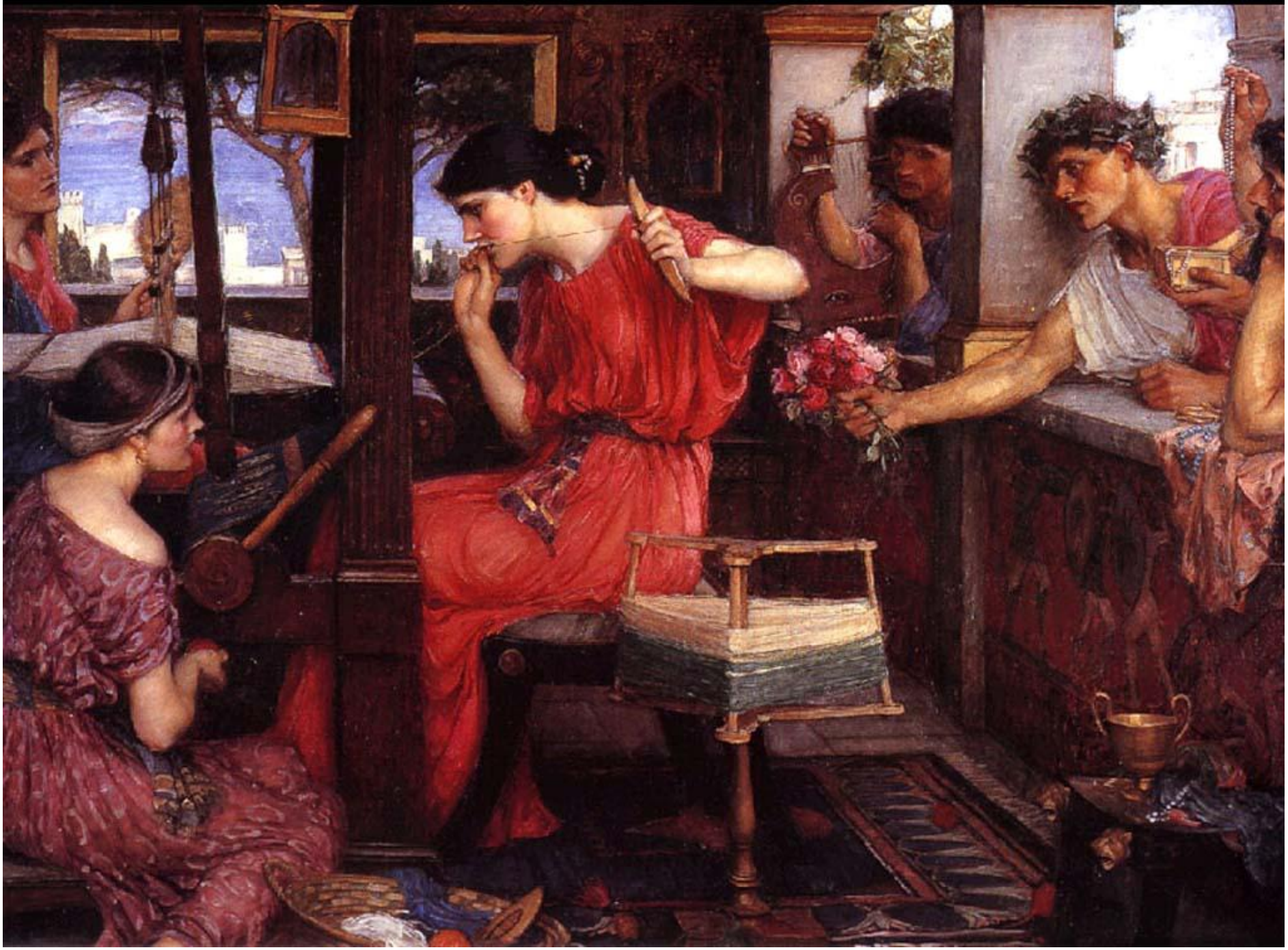

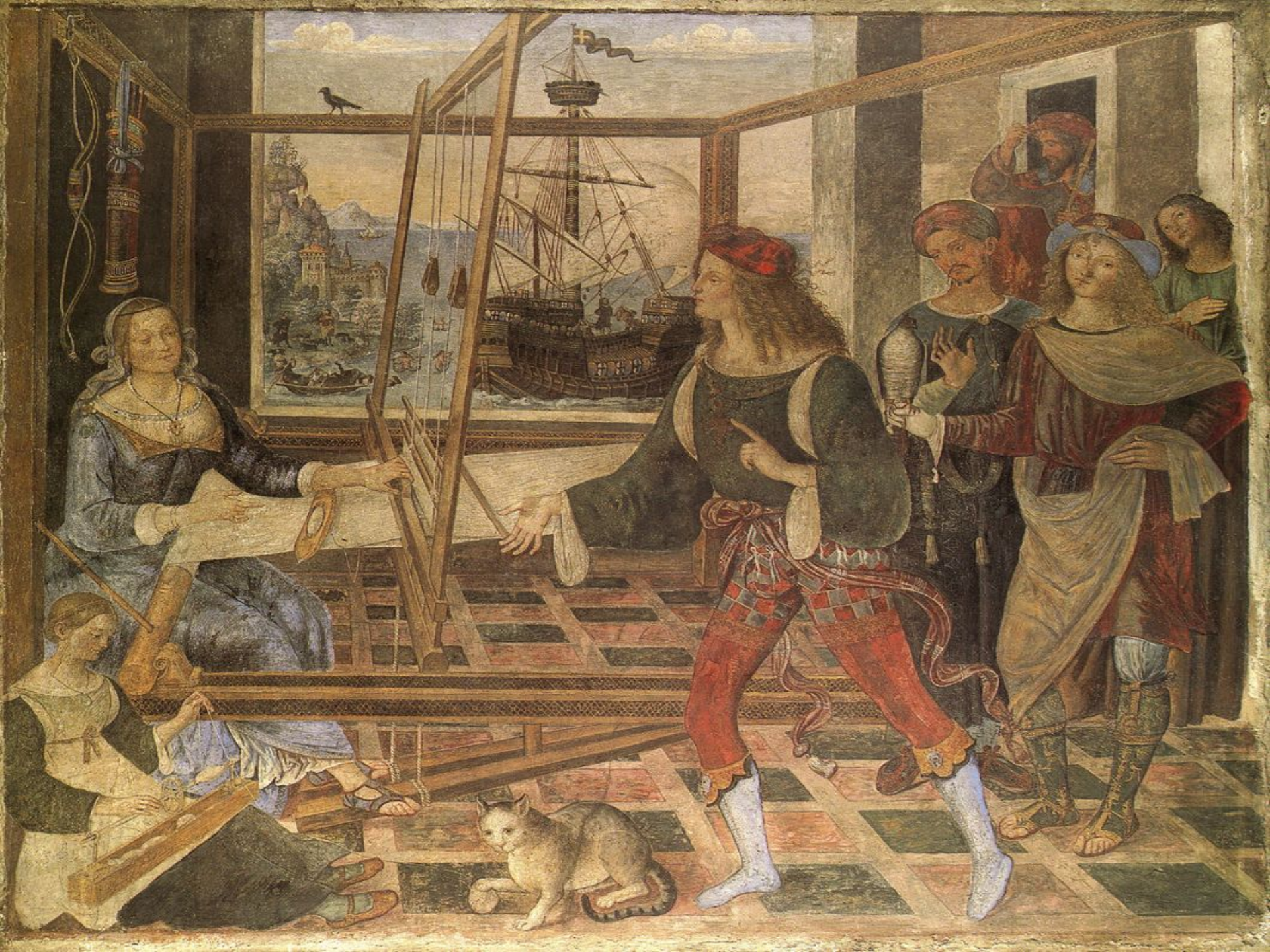

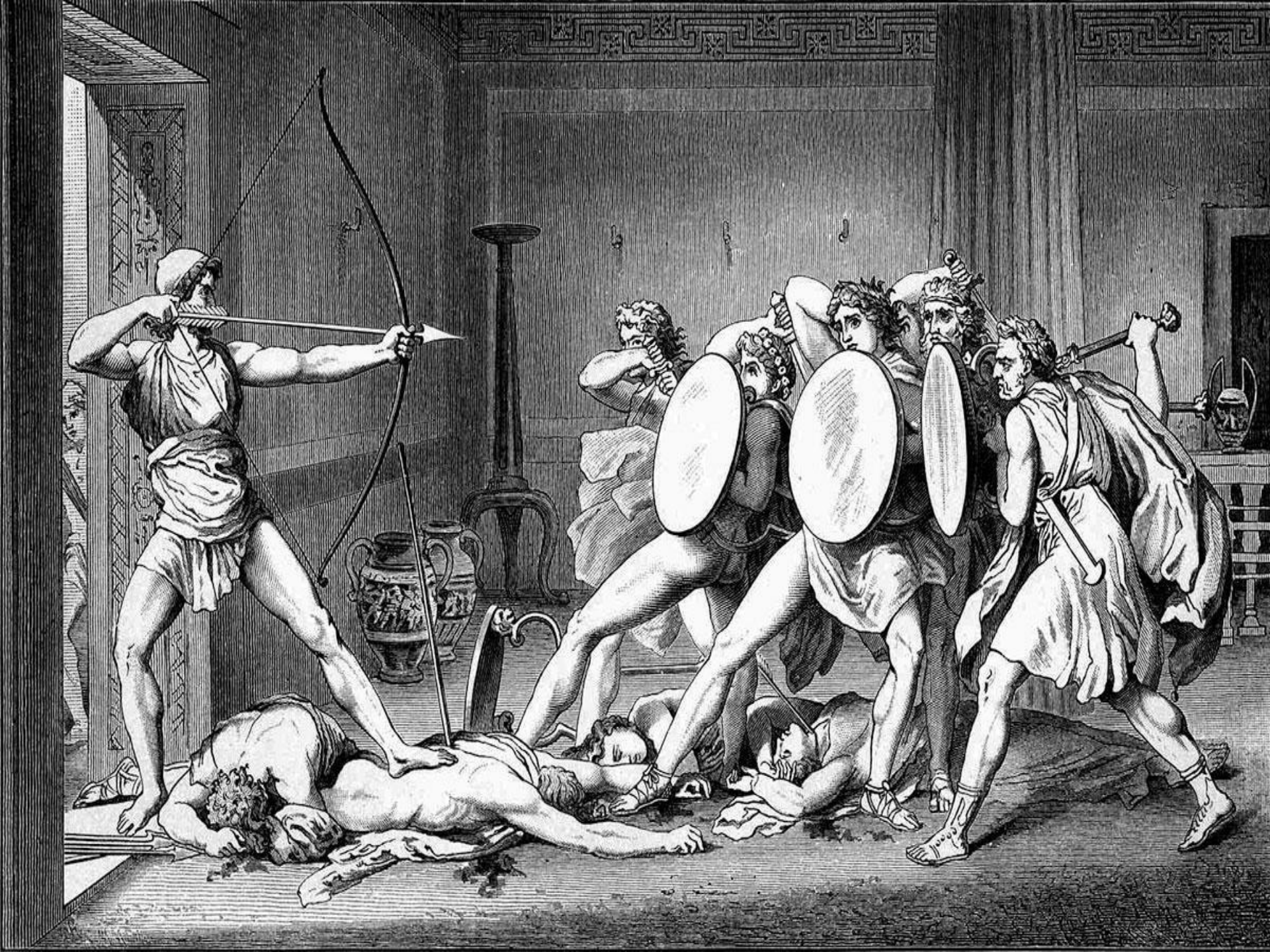

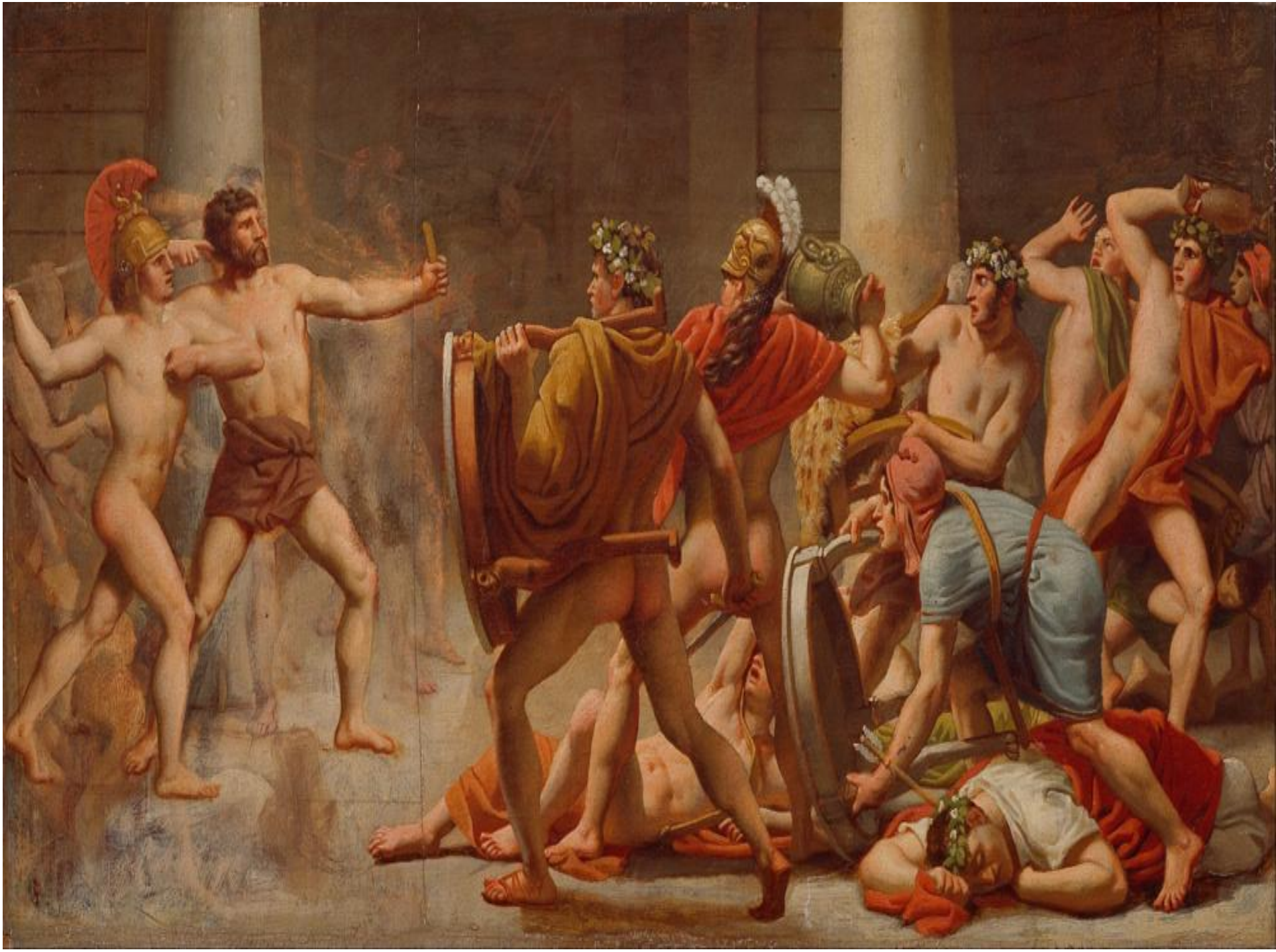

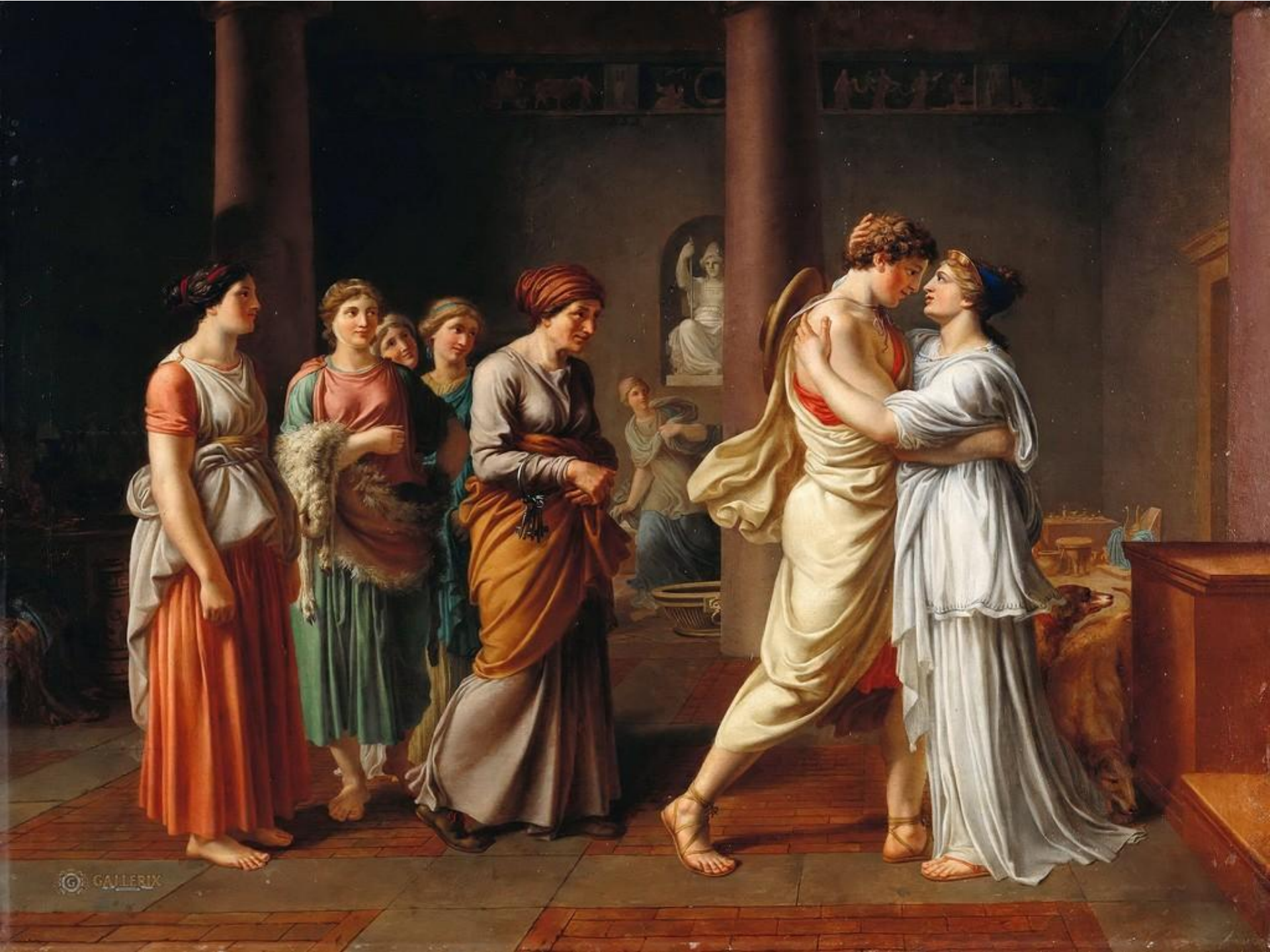
GALLERIX

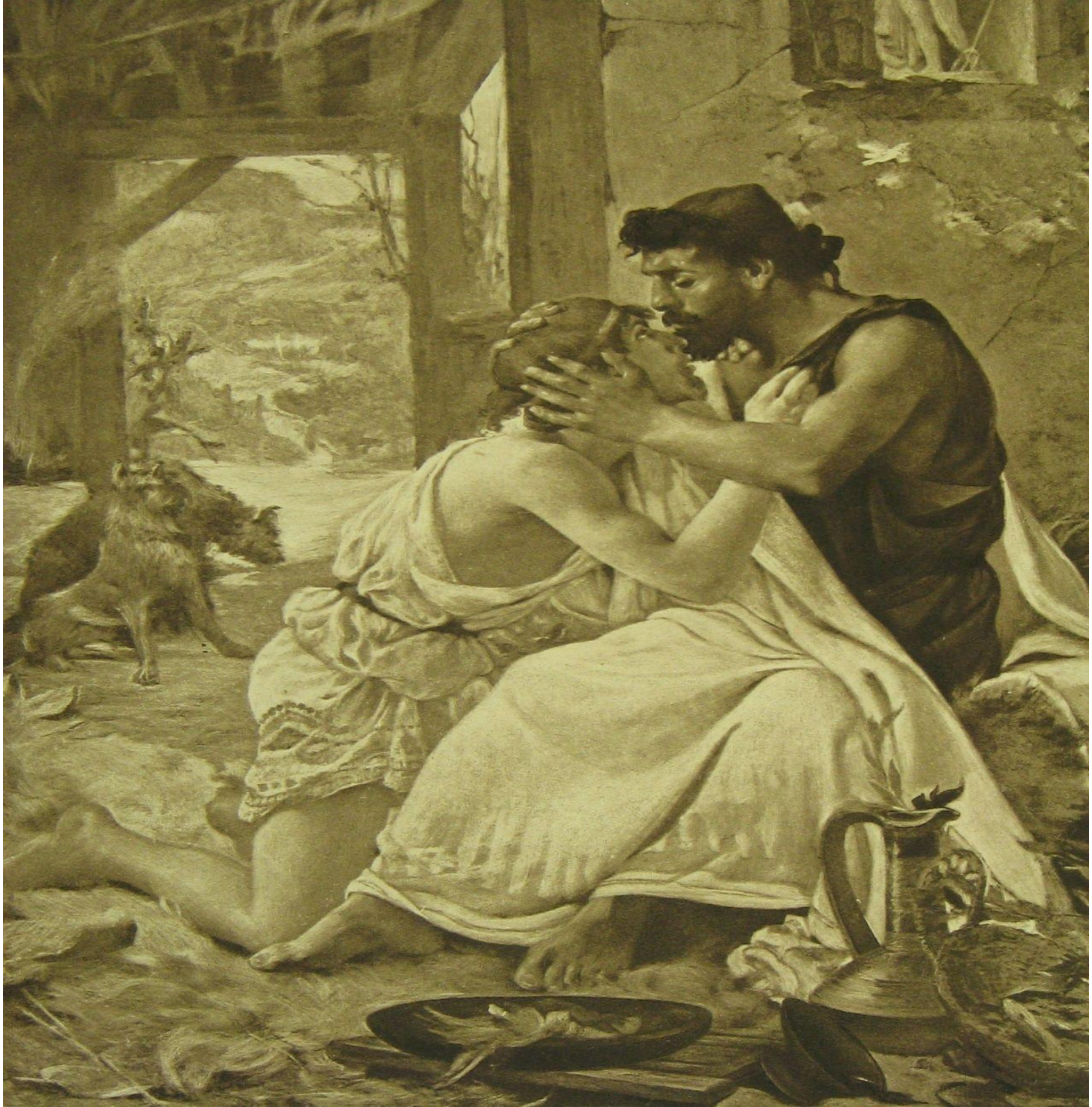

- **Ваше мнение о поэмах Гомера?**
- **Что вам особенно запомнилось?**

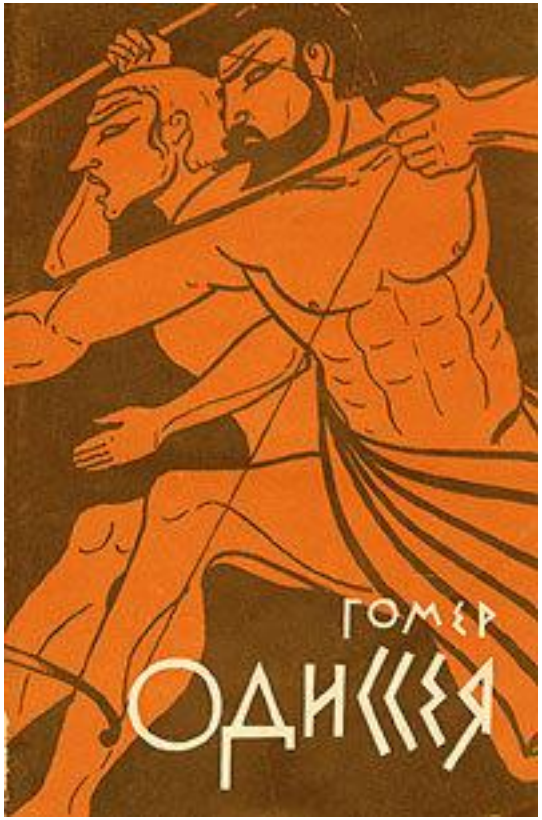

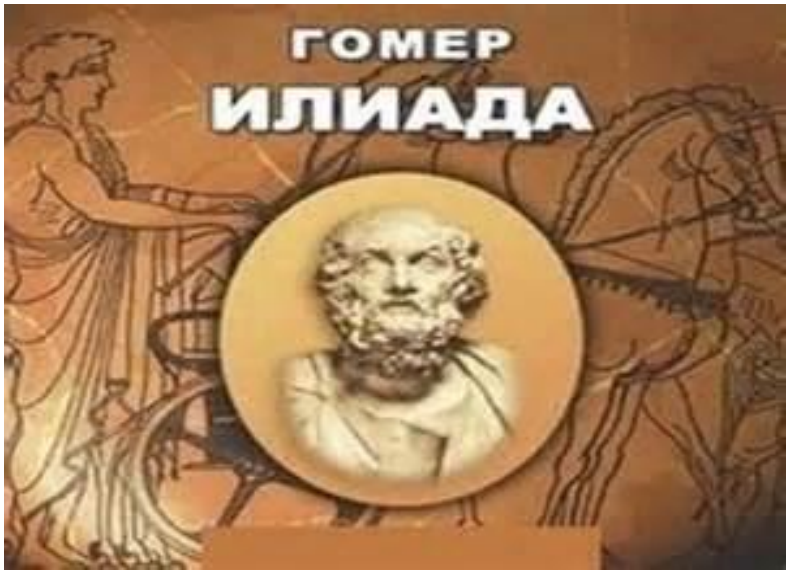

- **Составьте список персонажей и глоссарий (термины).**

Религия греков.

- **Что такое религия?**
- **Каких греческих богов вы знаете?**
- **Что нам даёт знание греческих мифов о богах и героях?**

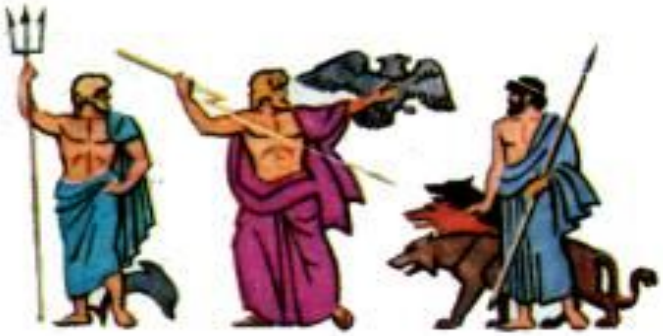

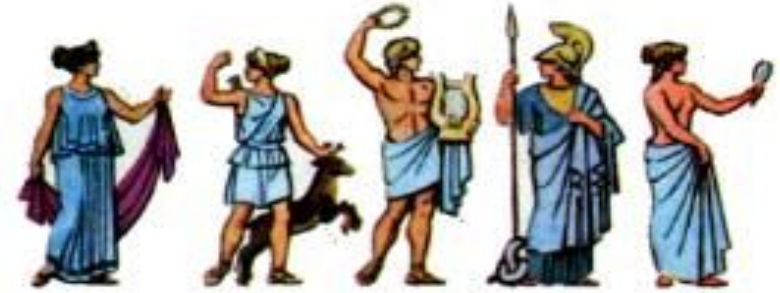

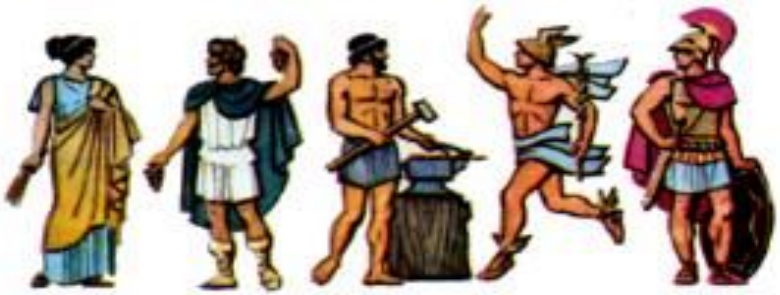

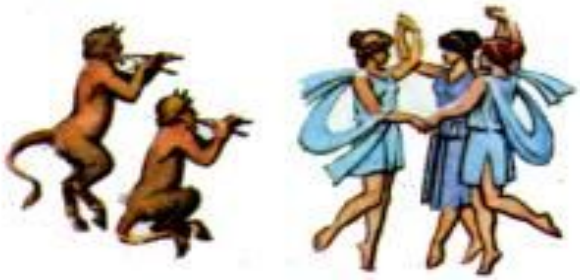

- **Работа с иллюстрациями на с. 135.**
- **Почему Боги разбиты на группы?**

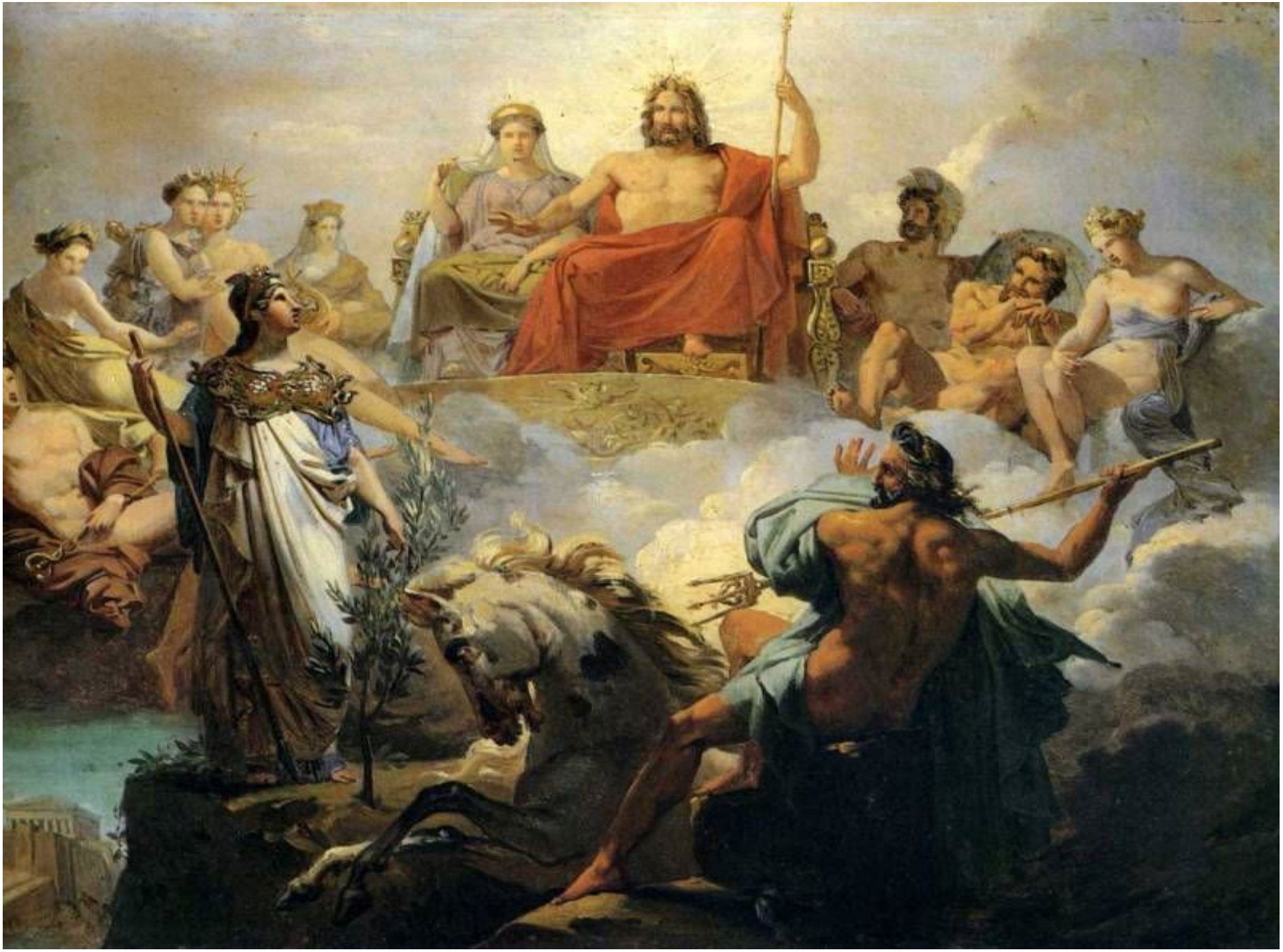

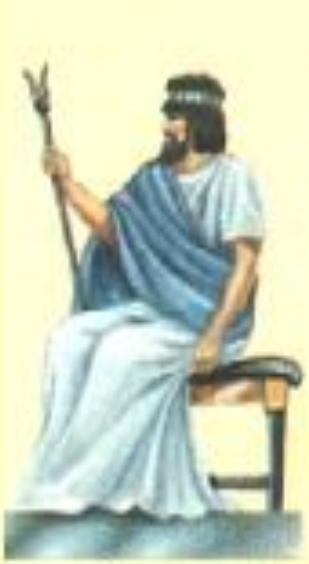

Аид

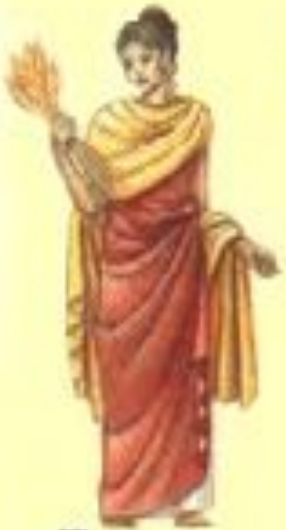

Деметра

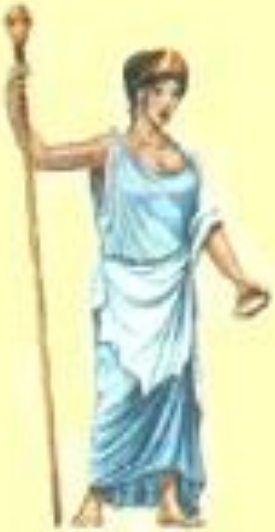

Гера

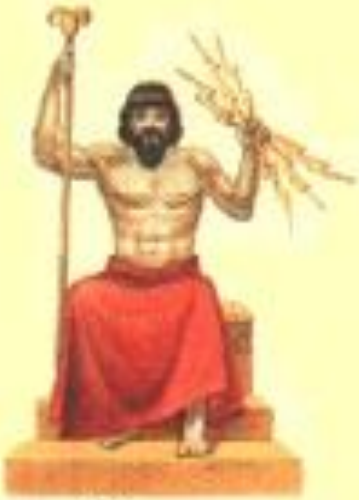

Зевс

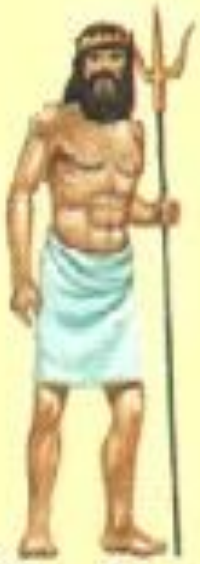

Посейдон

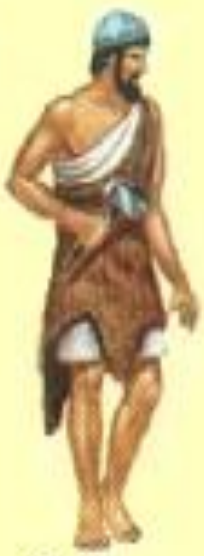

Гефест

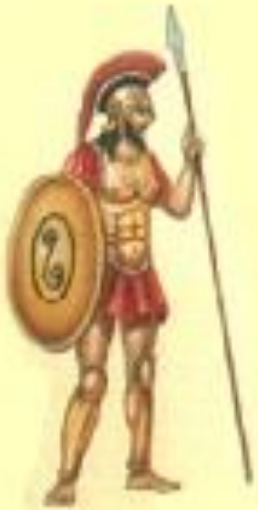

Арес

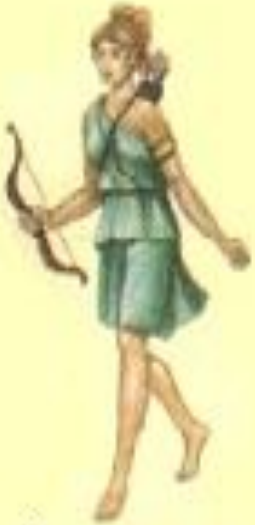

Артемида

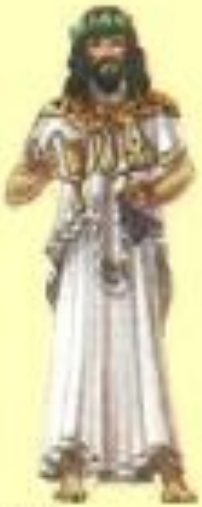

Дионис

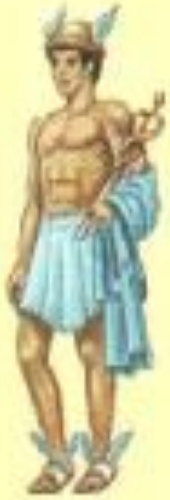

Гермес

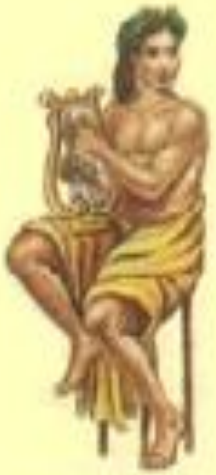

Аполлон

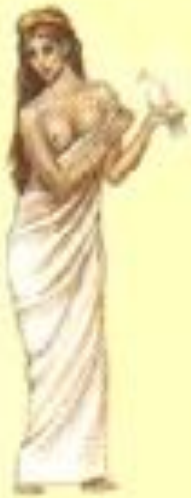

Афродита

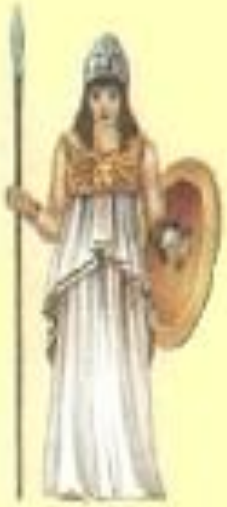

Афина

Опишите иллюстрации.

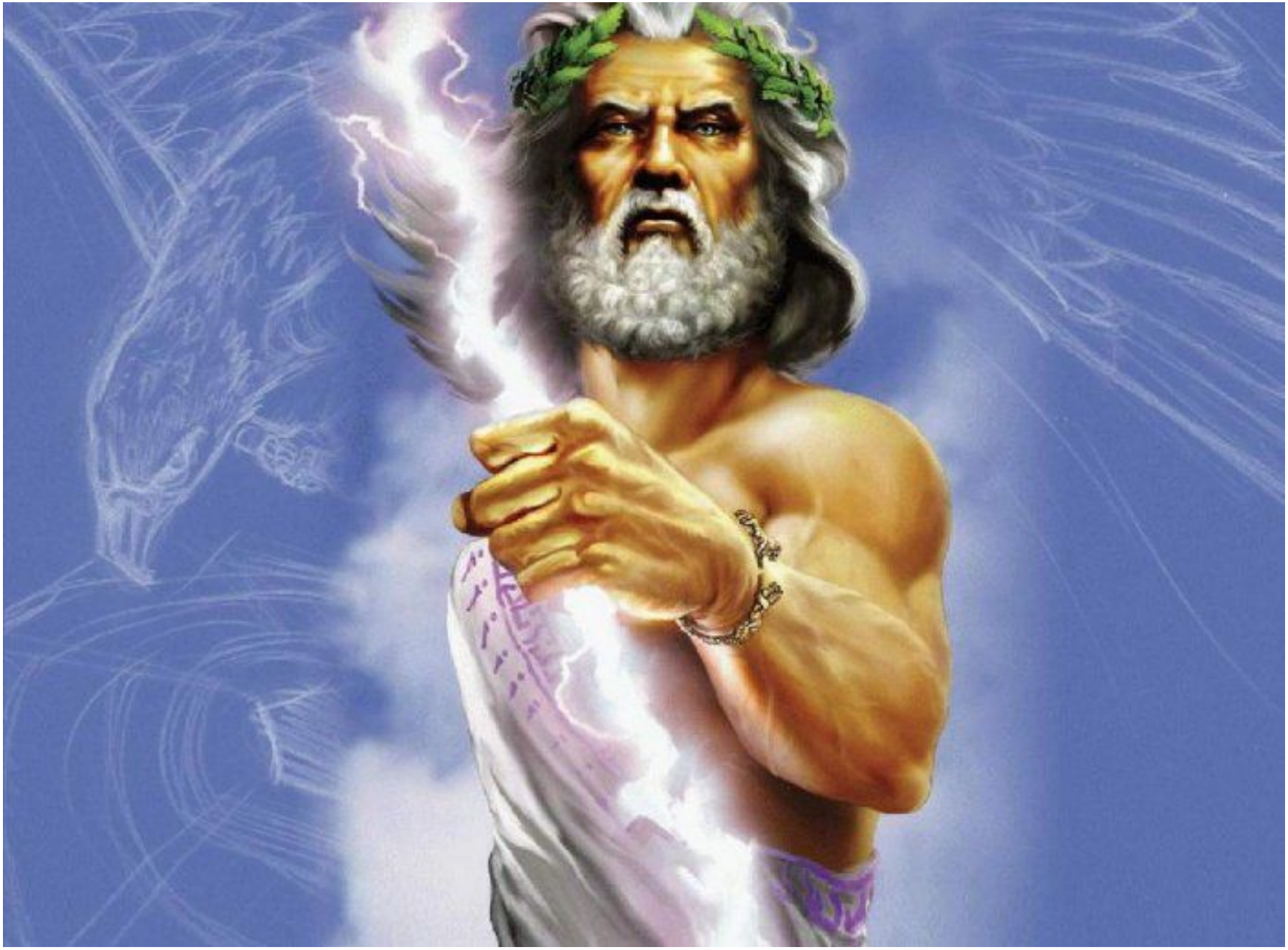

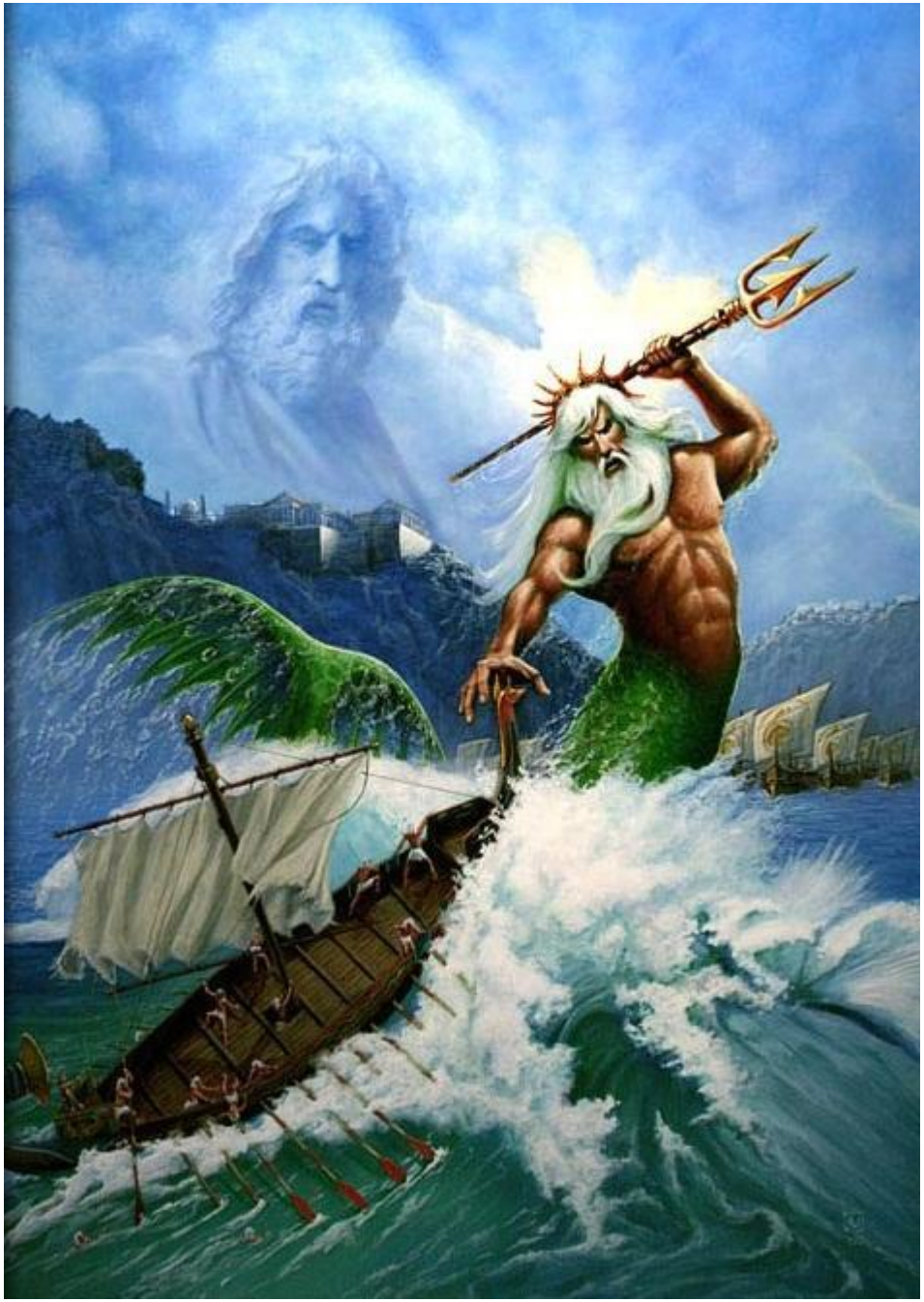

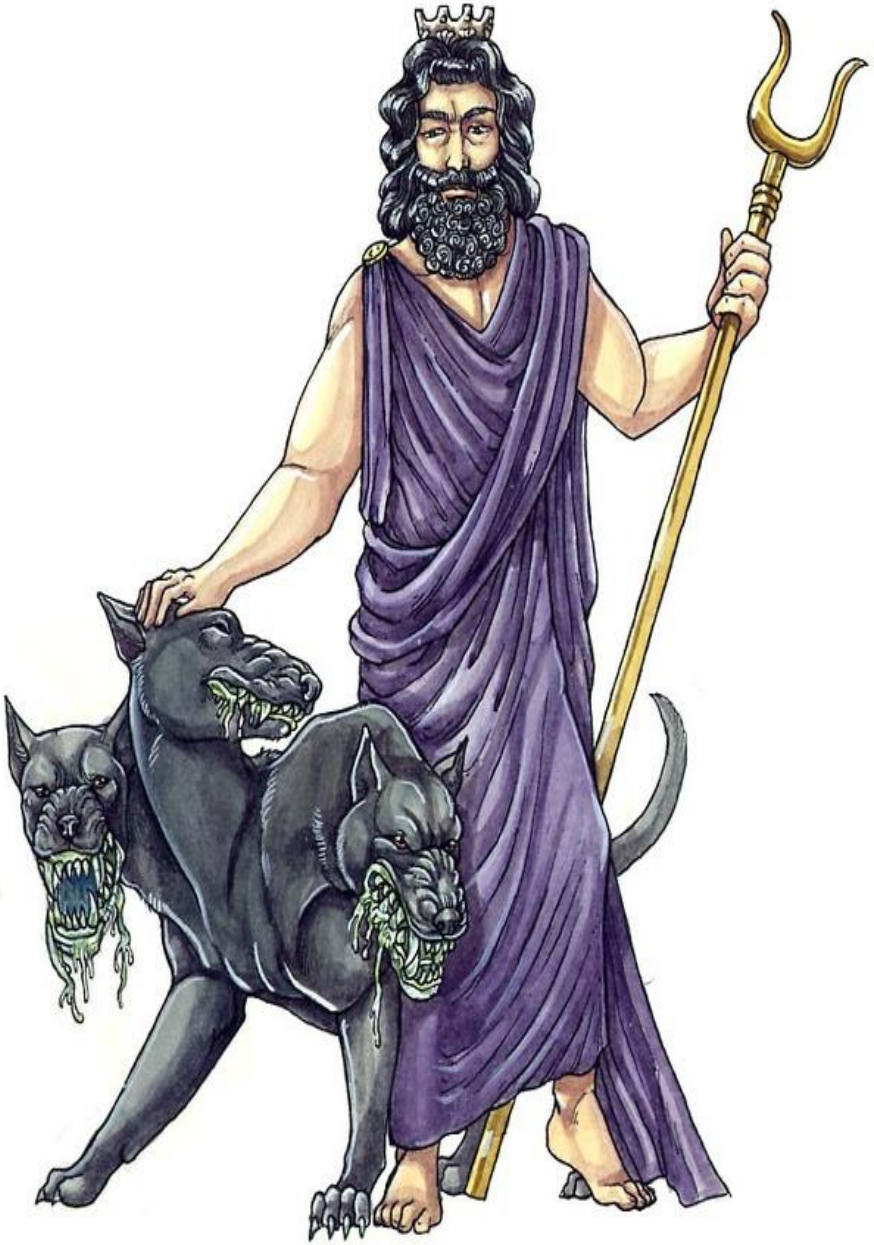

О чём этот миф?

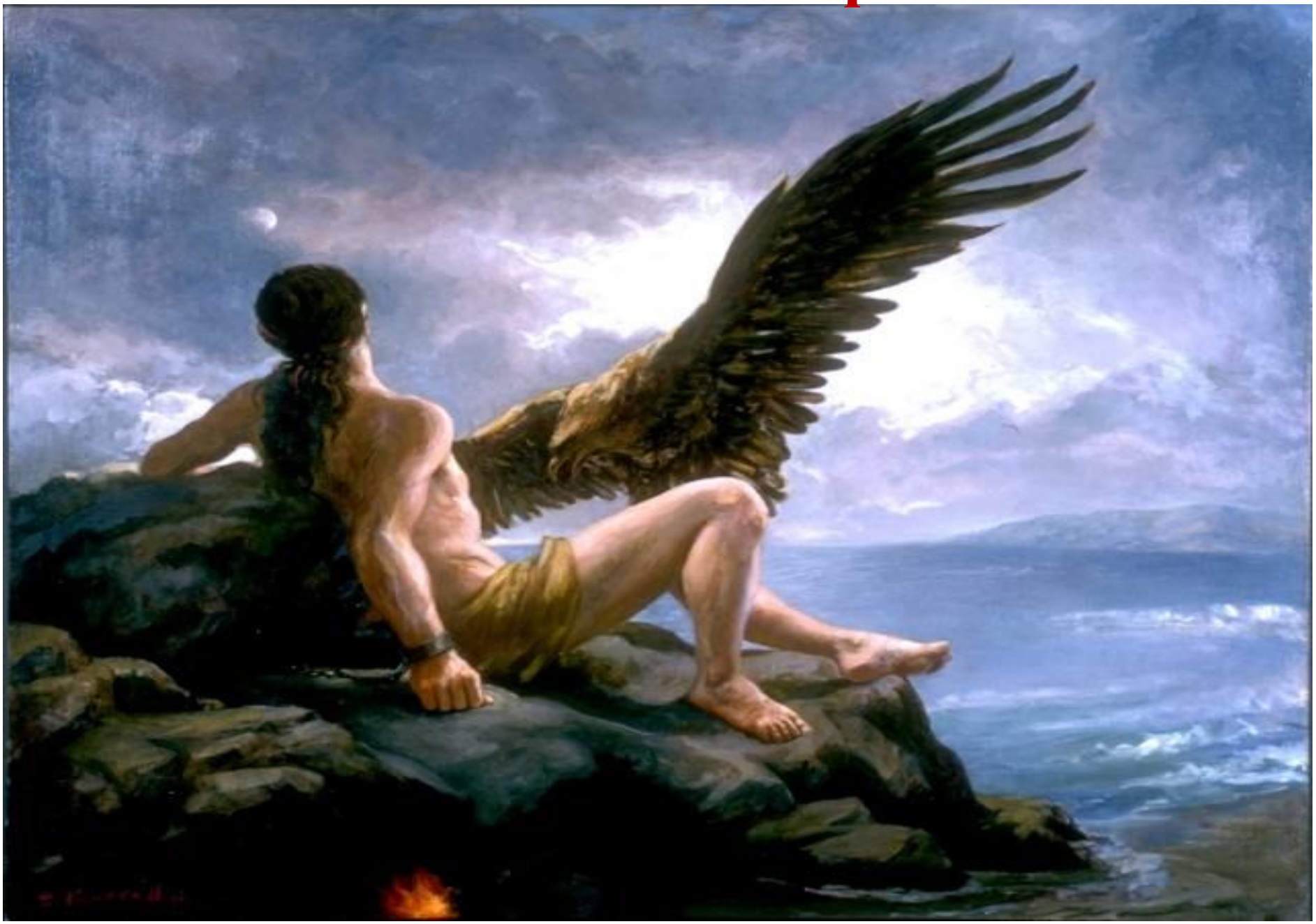

Найдите в тексте описание этого мифа.

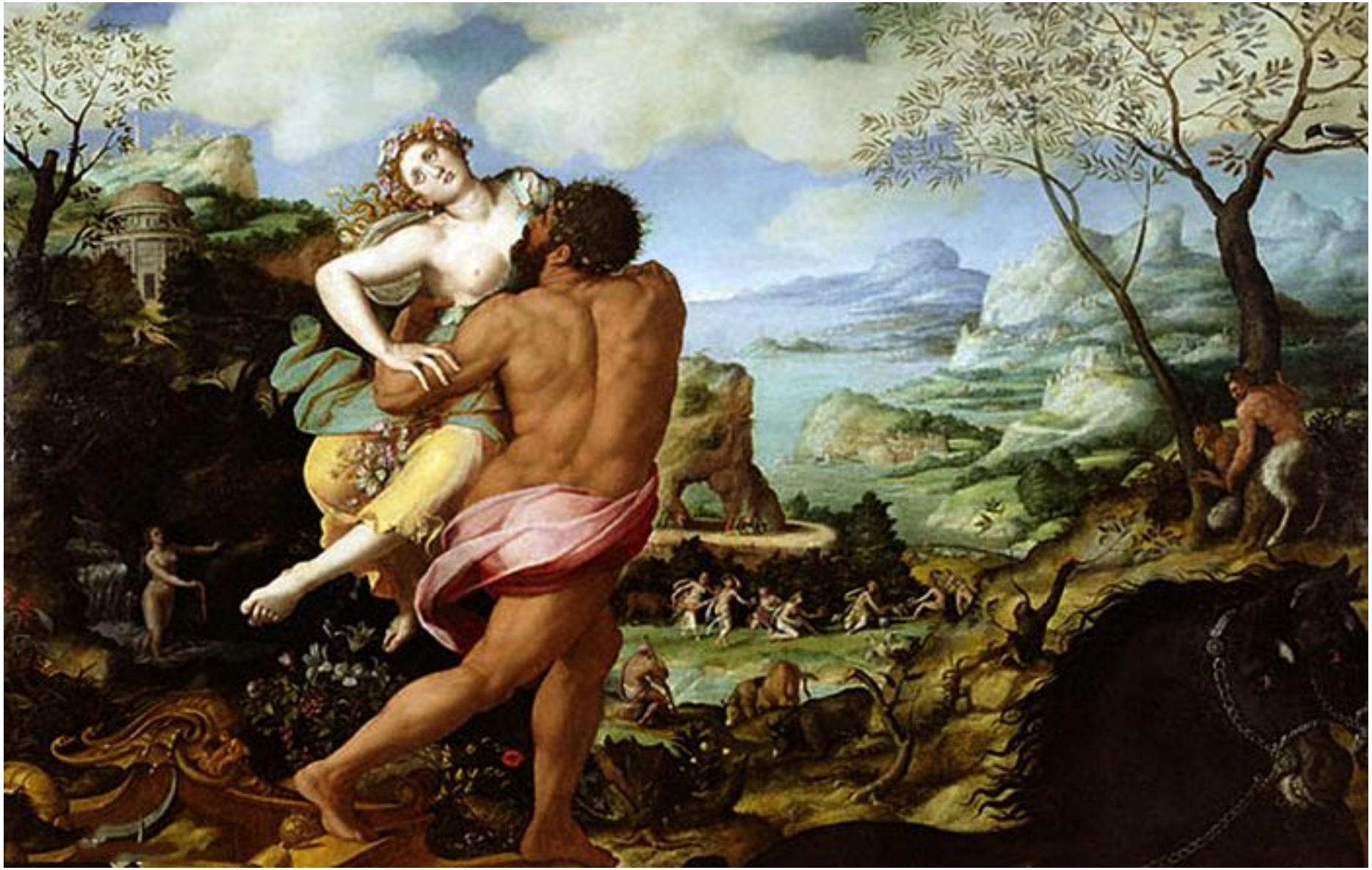

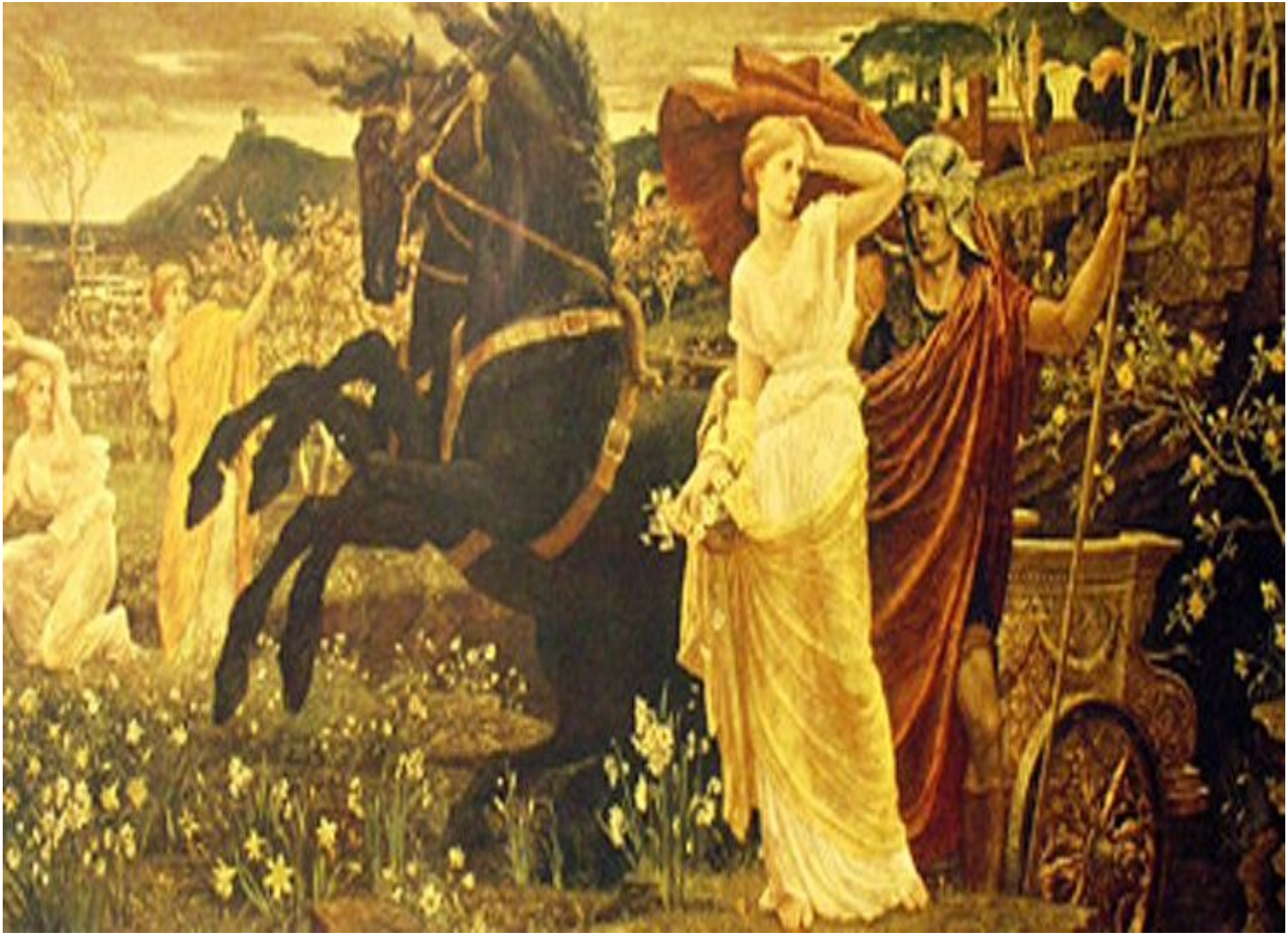

Подготовьте сообщение о подвигах этого героя.

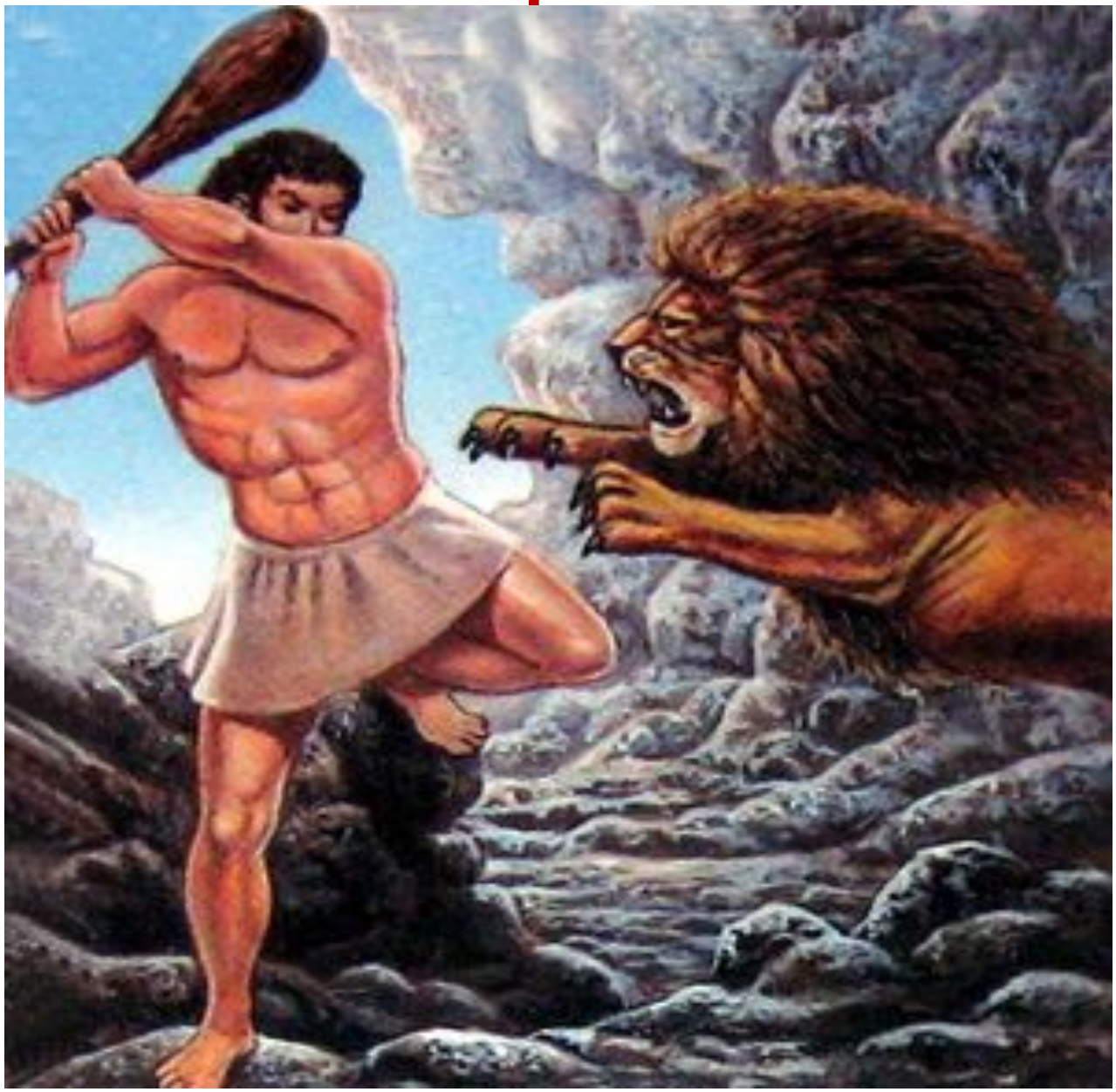

Древняя Аттика.

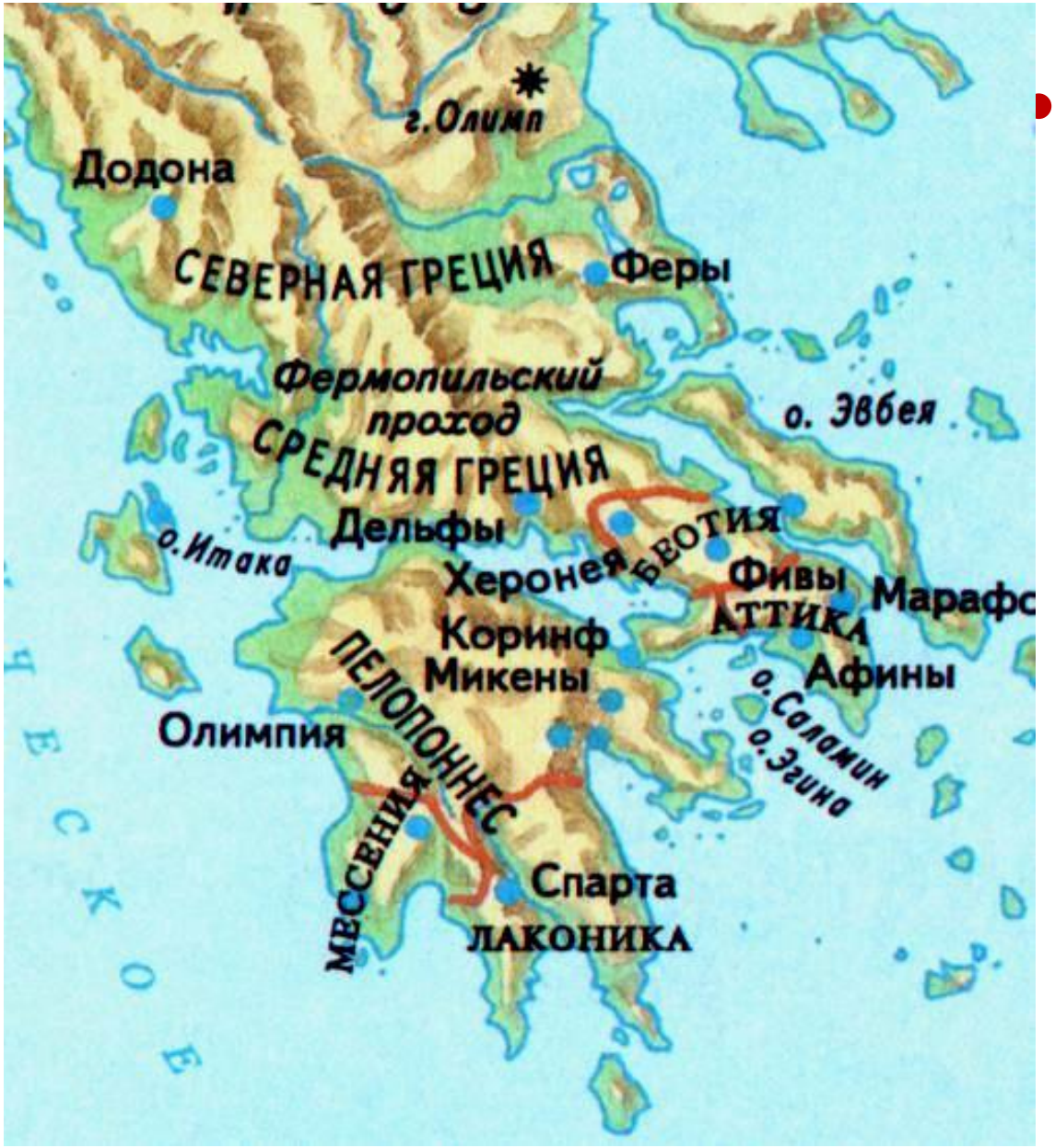

- **Определите местоположение Аттики и занятия её жителей.**

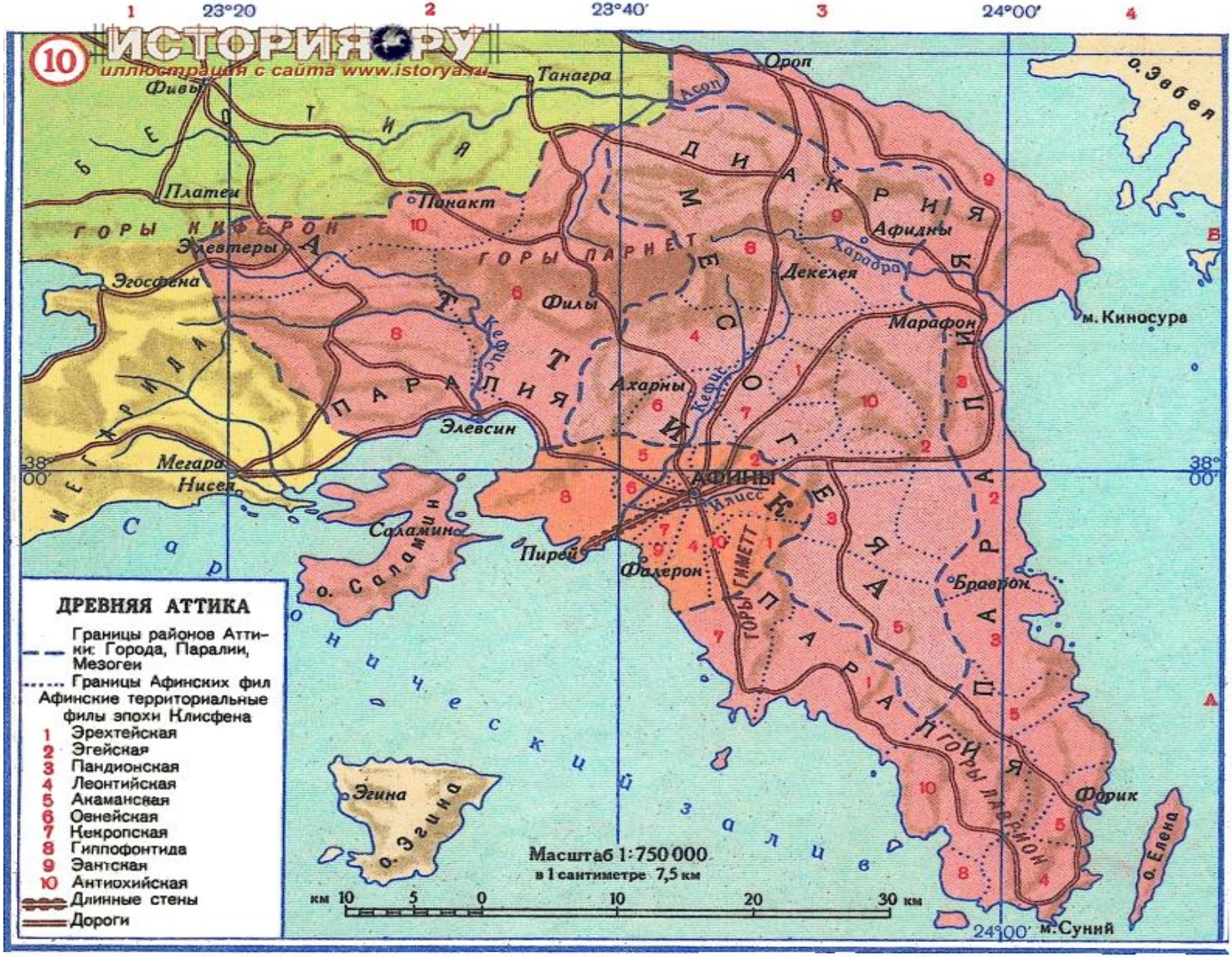
10
ИСТОРИЯ.РУ
иллюстрация с сайта www.istorya.ru
23°20
23°40′
24°00′
38° 00′
Танагра
Ороп
Асоп
о. Эвбея
Фивы
БЕОТИЯ
Платеи
Панакт
ГОРЫ КИФЕРОН
Элевтеры
Эгосфена
ГОРЫ ПАРНЕТ
ДИАКРИЯ
Афидны
Харадра
Декелея
Филы
Кефис
ТРИТТИЯ
ПАРАЛИЯ
Марафон
м. Киносура
Ахарны
Элевсин
МЕГАРИДА
Мегара
Нисея
АФИНЫ
Илисс
Саламин
о. Саламин
Пирей
Фалерон
ГОРЫ ГИМЕТТ
Браврон
ПАРАЛИЯ
ПАРАЛИЯ
ГОРЫ ПАРНОН
Форик
о. Елена
Эгина
о. Эгина
Саронический залив
м. Суний
ДРЕВНЯЯ АТТИКА
Границы районов Аттики: Города, Паралии, Мезогеи
Границы Афинских фил
Афинские территориальные филы эпохи Клисфена
1 Эрехтейская

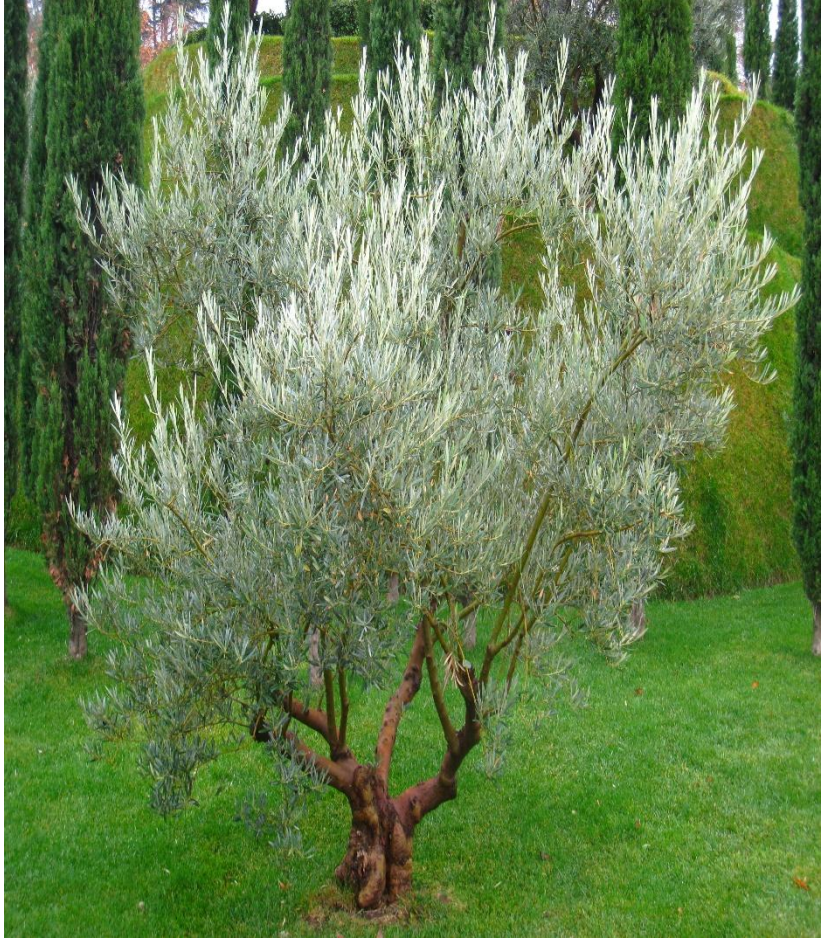

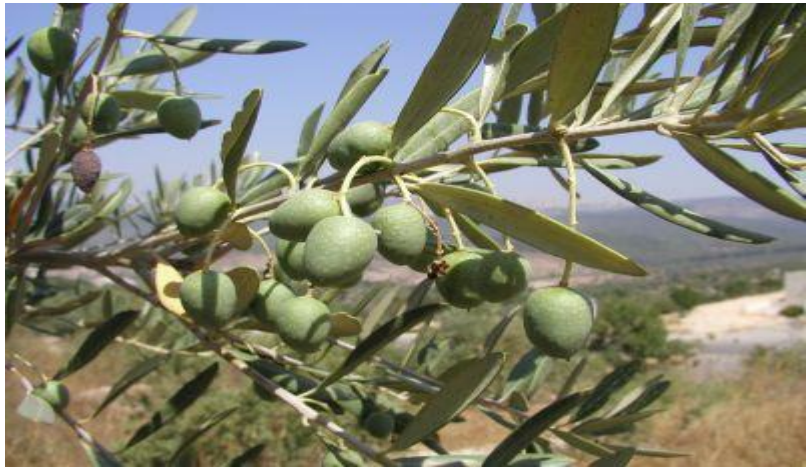

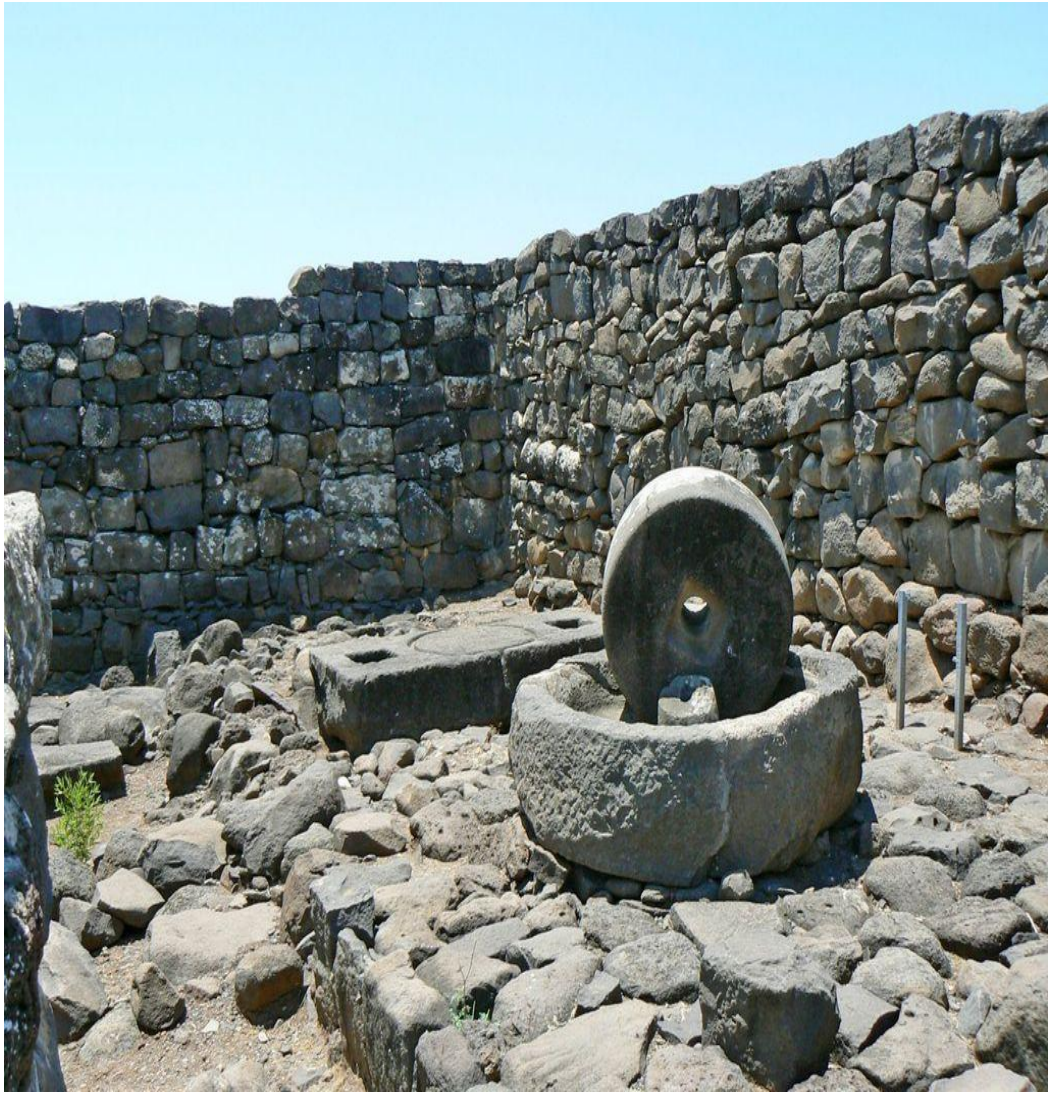

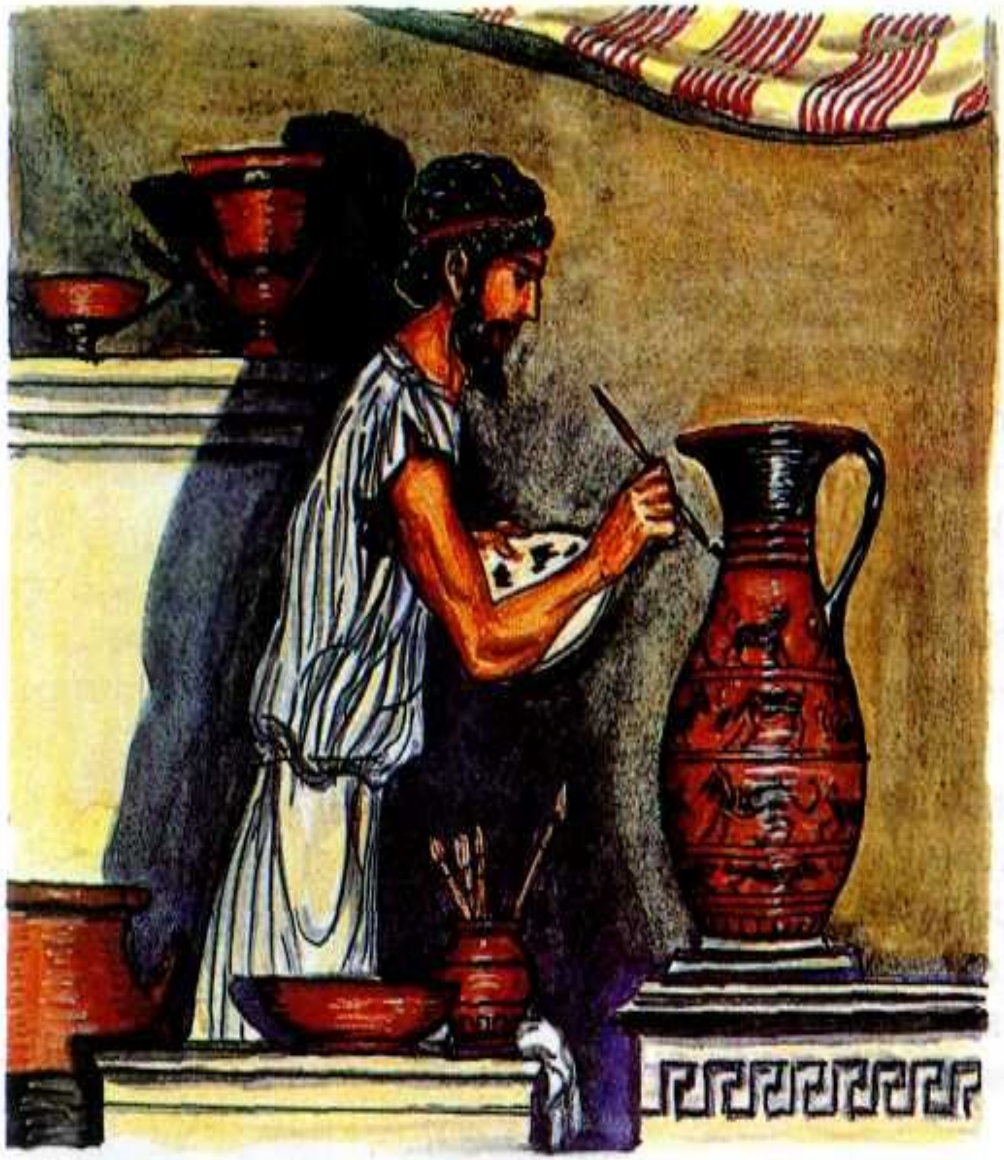

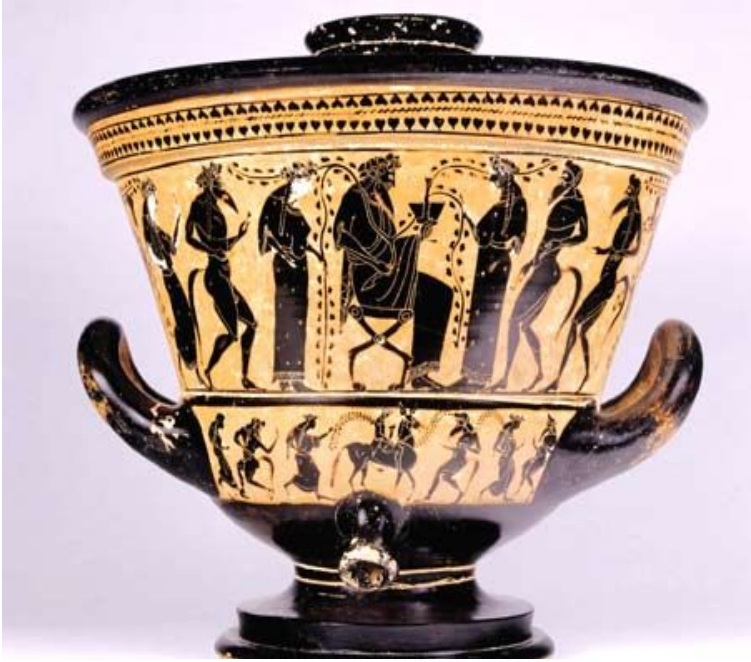

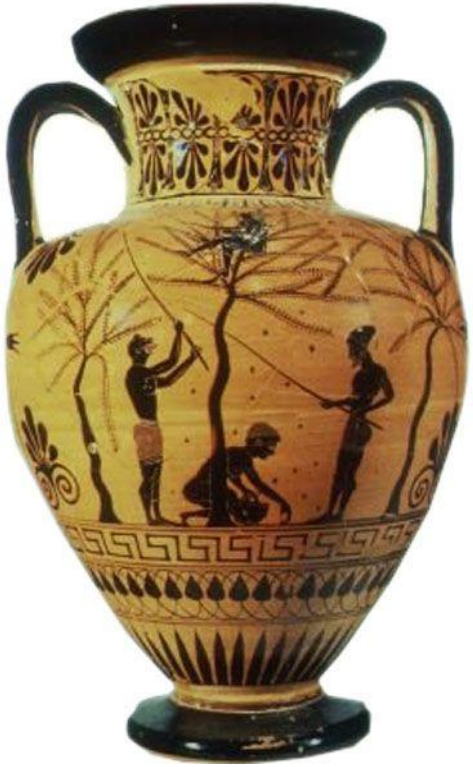

2 Эгейская
3 Пандионская
4 Леонтийская
5 Акамантская
6 Оенейская
7 Кекропская
8 Гиппофонтида
9 Эантская
10 Антиохийская
Длинные стены
Дороги
Масштаб 1:750 000
в 1 сантиметре 7,5 км
км 10 5 0 10 20 30 км

Управление в Афинах.

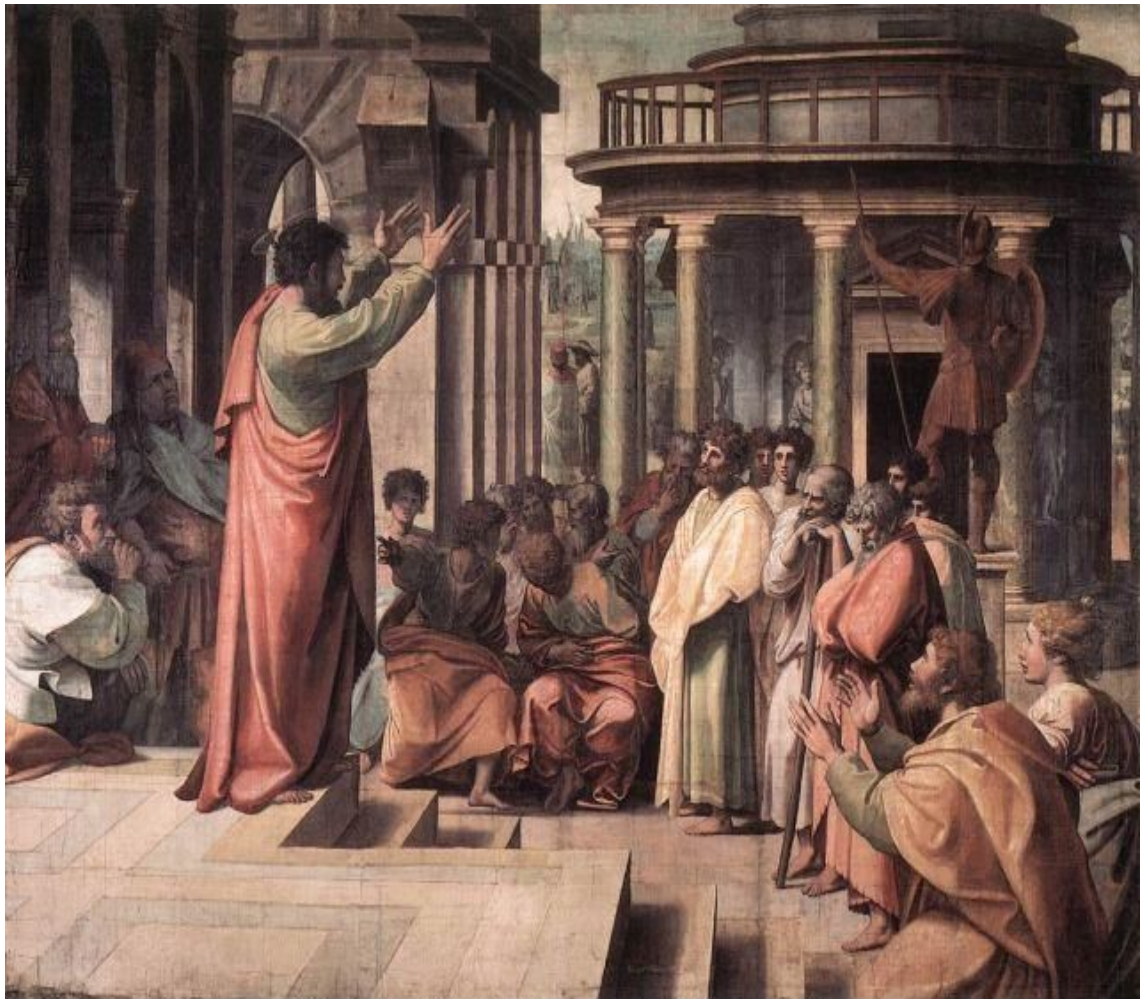

- Составьте словарь терминов.
- П.29,п.3

Как жили земледельцы.

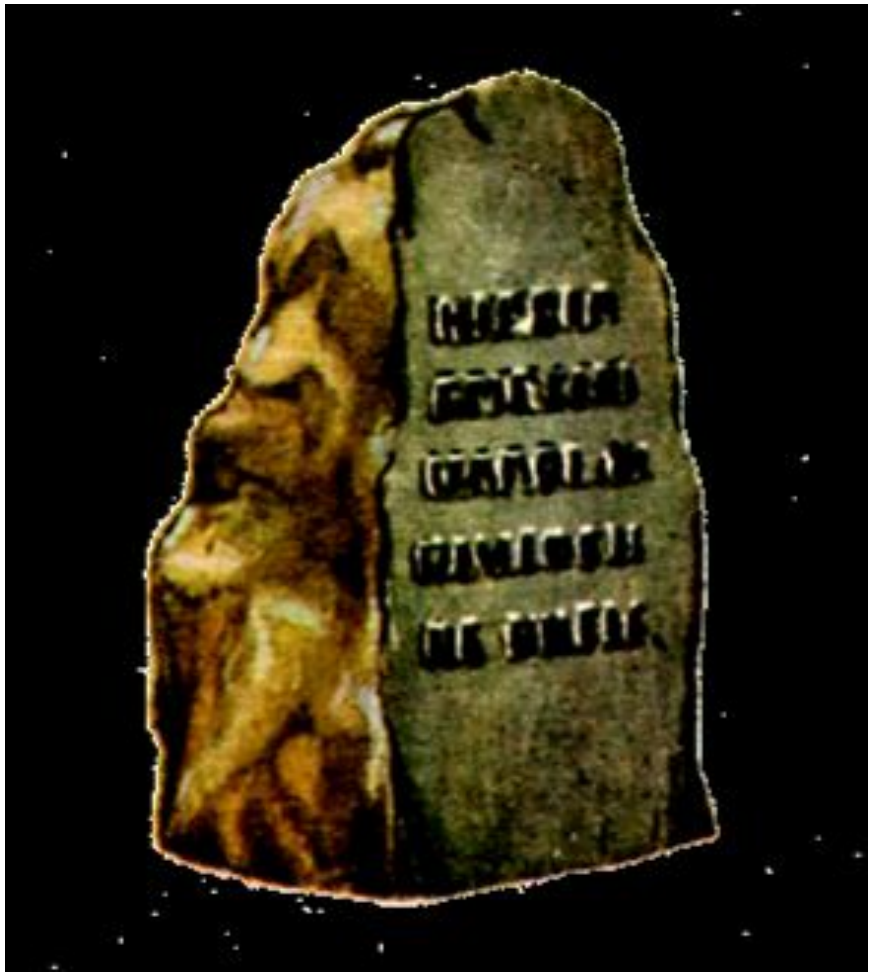

- **Что это за камень? Расскажите.**

Кто эти люди? Что они делают?

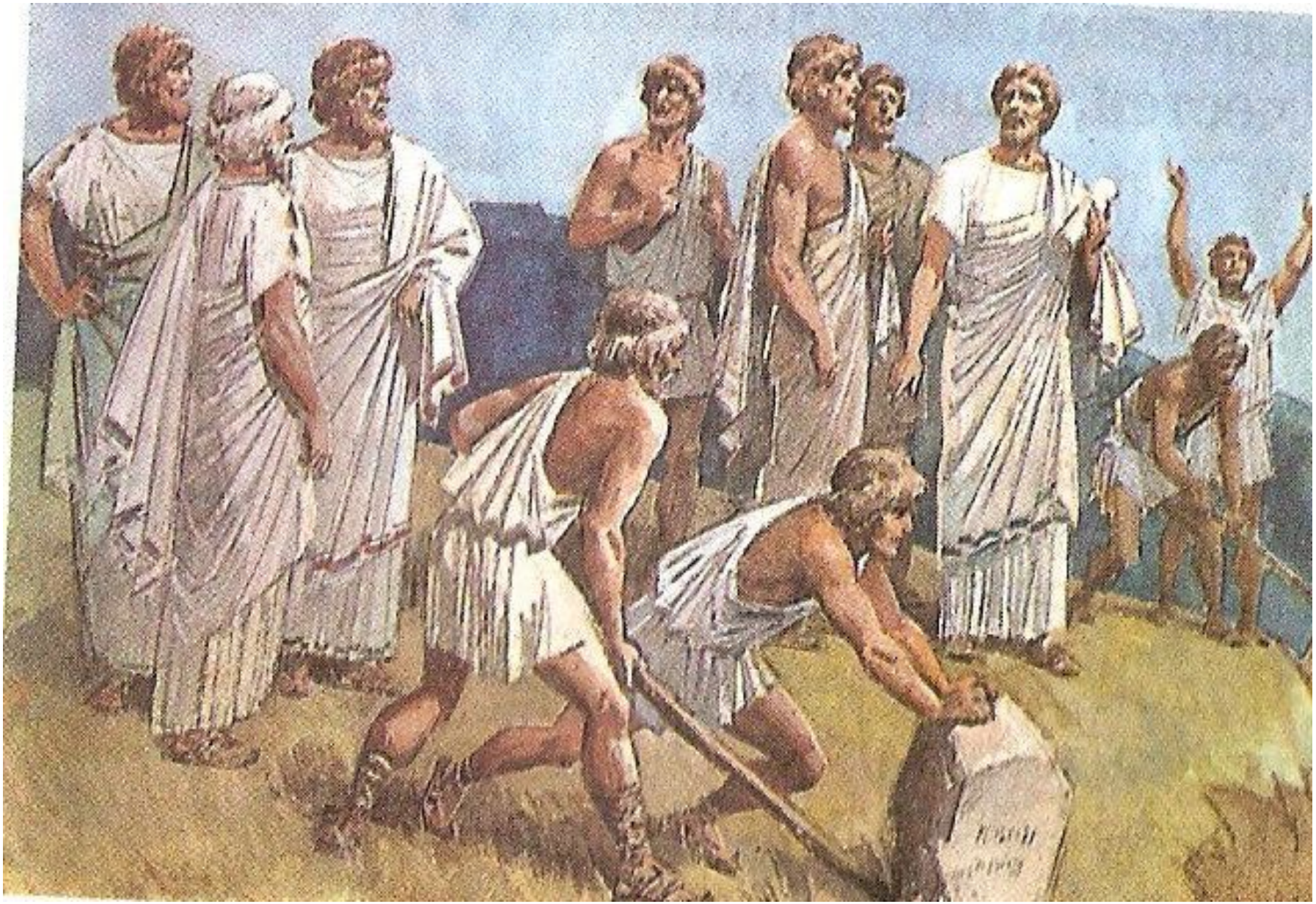

Зарождение демократии в Афинах.

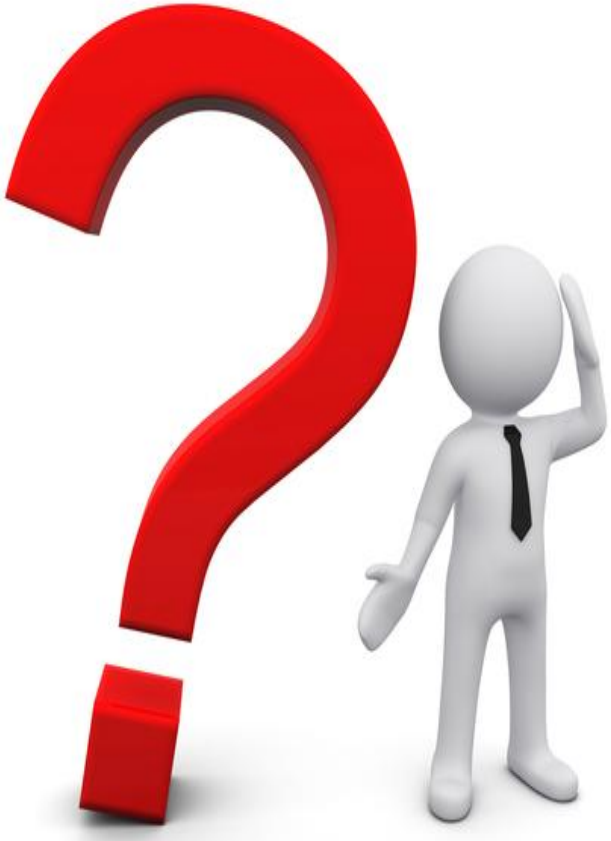

- Что означает понятие «демократия»?
- Существовала ли демократия в Афинах?
- Почему?

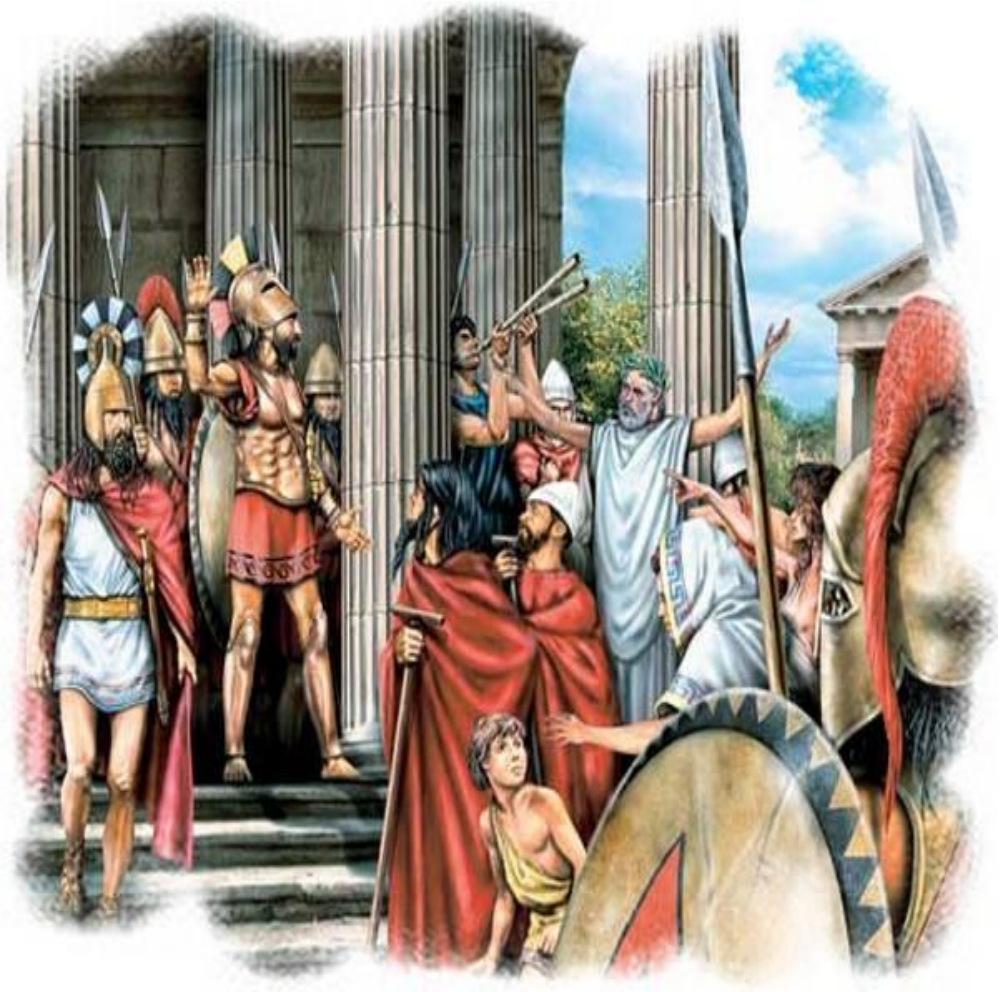

- **Объясните пункт 1 параграфа 30.**
- **Запишите 1 пункт плана своими словами.**

Правление Солона.

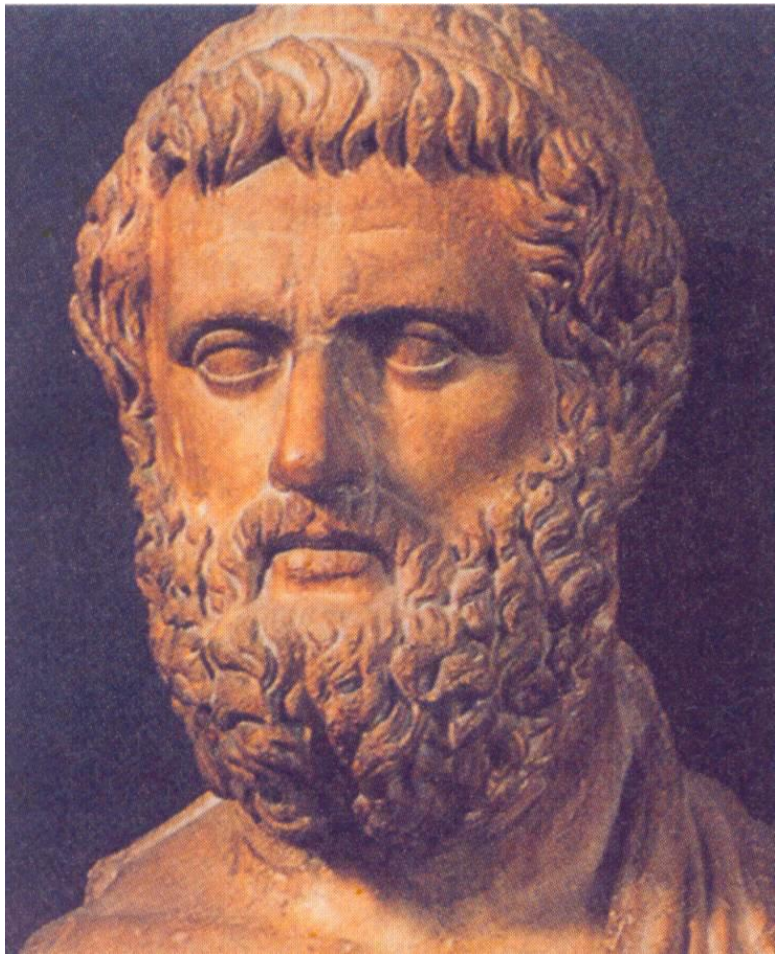

- В тетради выпишите реформы Солона.
- Отметьте на ленте времени дату правления Солона.
- Проверь себя! С.146, вопросы.

Древняя Спарта. Найдите местоположение Спарты по описанию в учебнике. п. 31

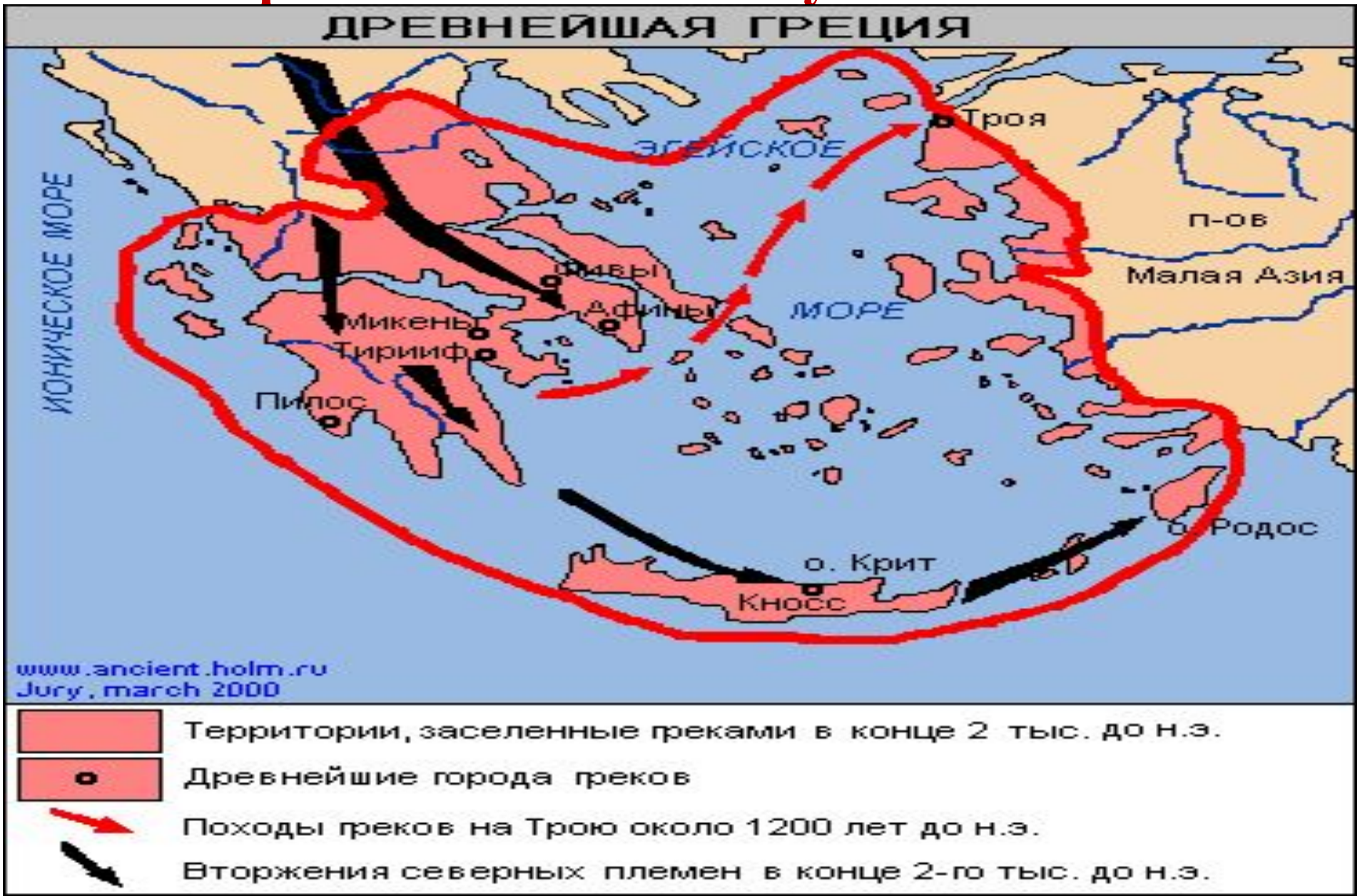

???

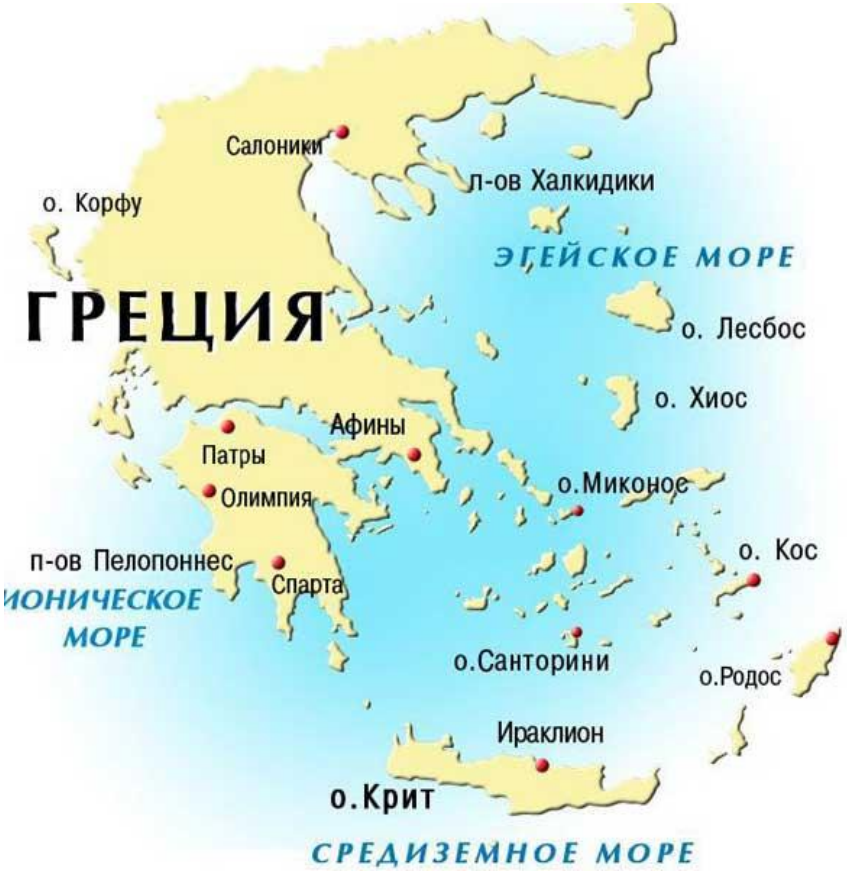

- **Как относились спартанцы к жителям соседних полисов?**
- **Впишите в пункт плана новый термин.**

Спарта-военный лагерь.

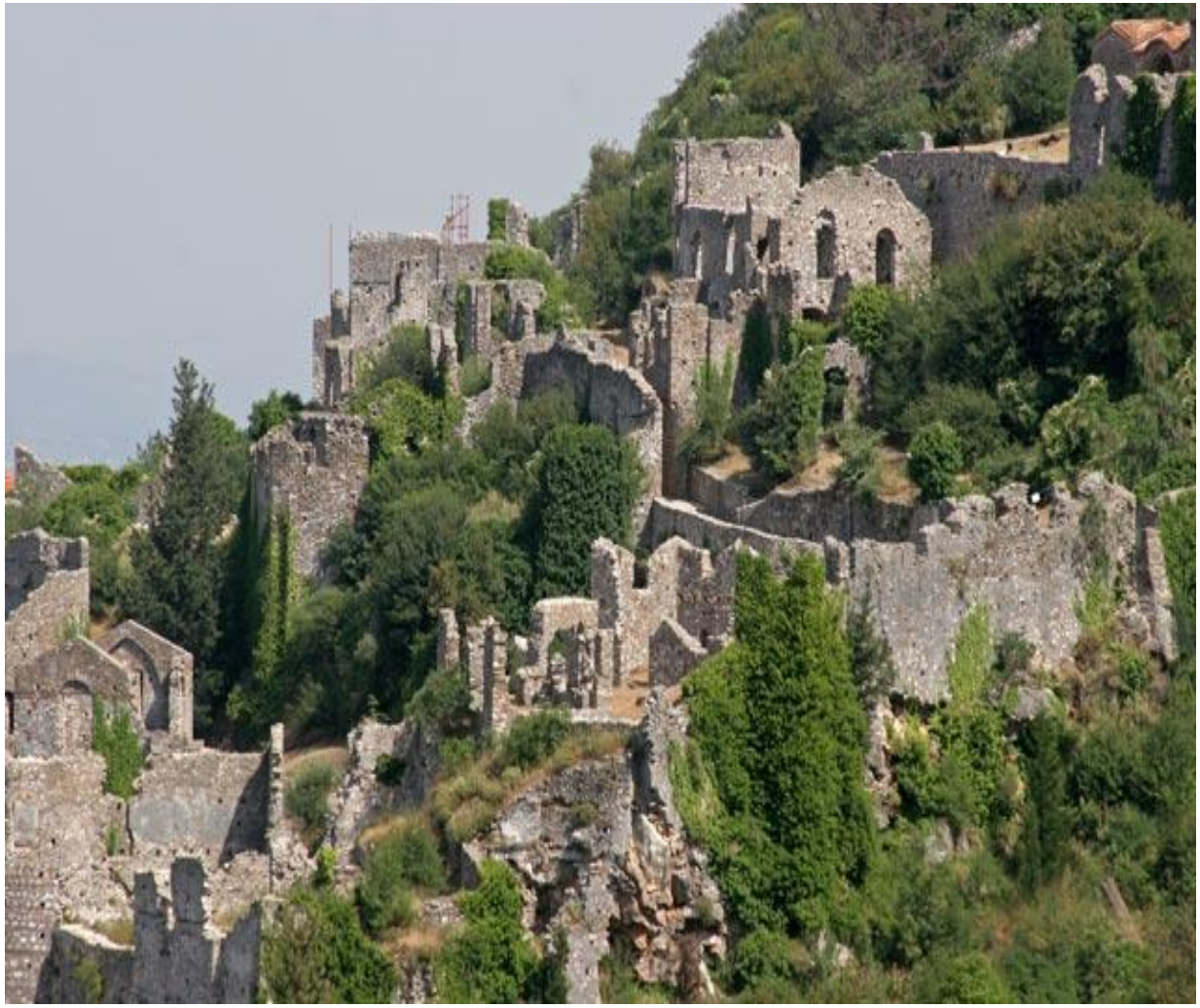

- Объясните название пункта.
- Что вы знаете о древней Спарте?

Объясните схему.

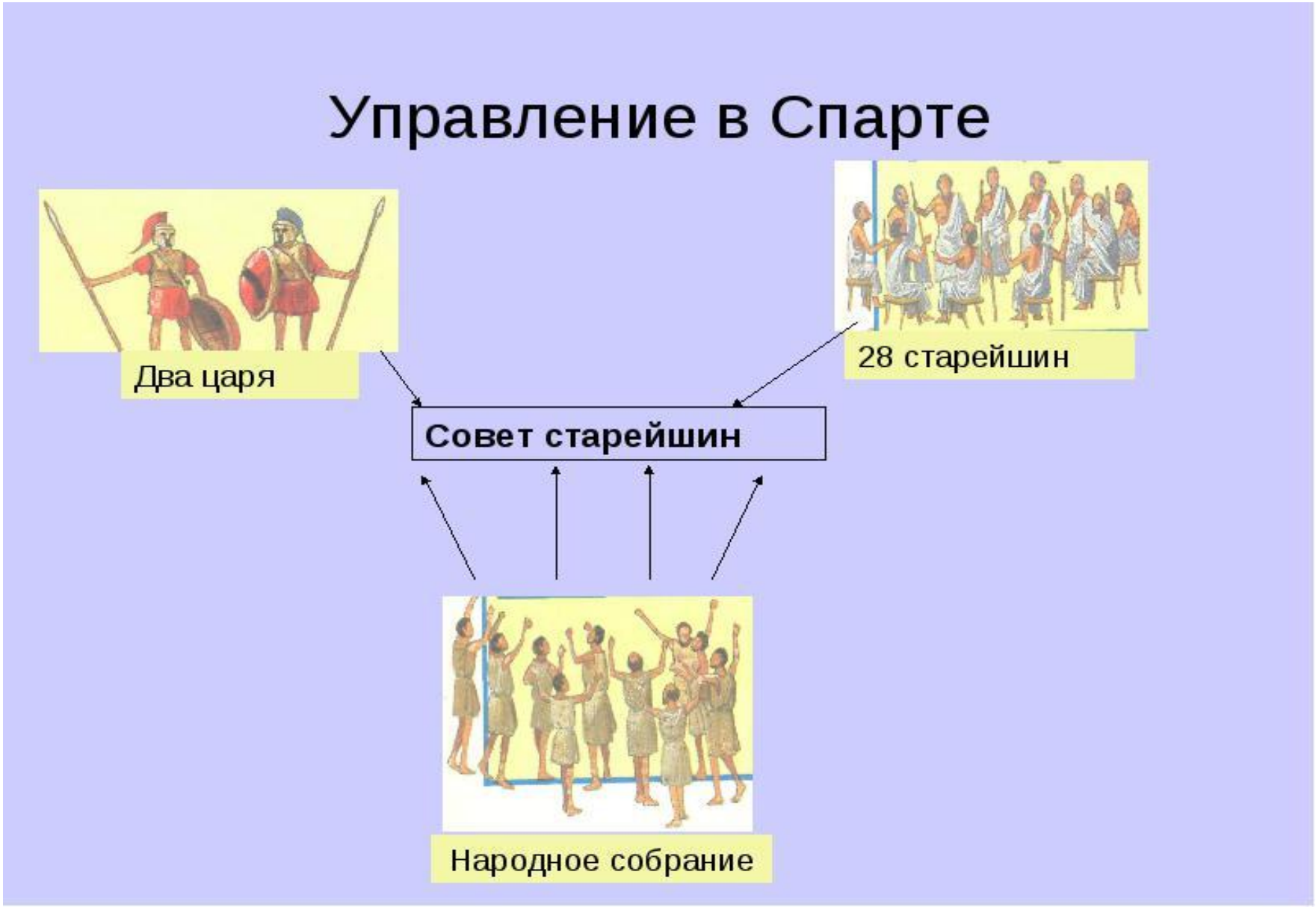

Спартанское воспитание и образ жизни.

Исключите лишнюю картинку. Объясните.

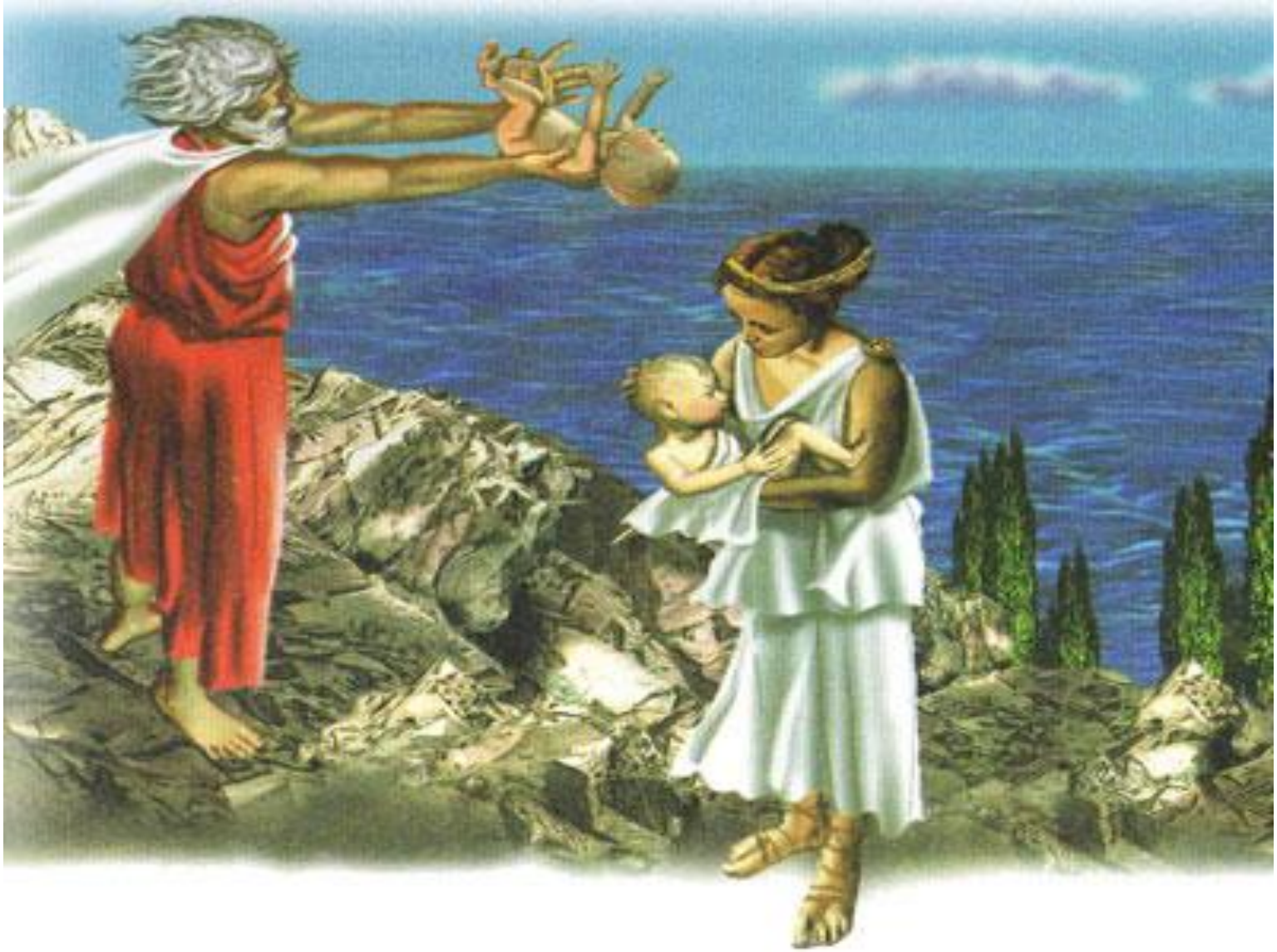

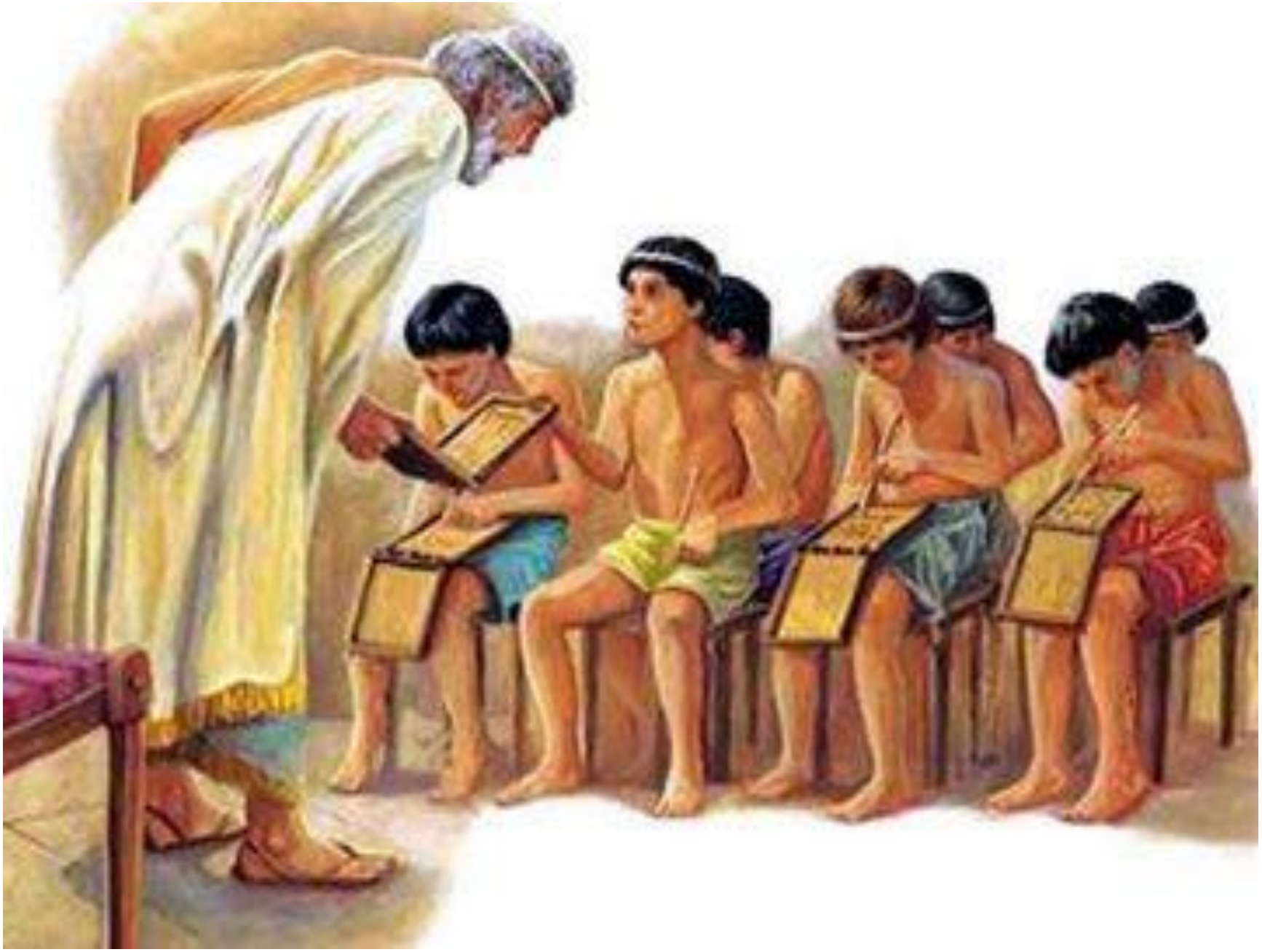

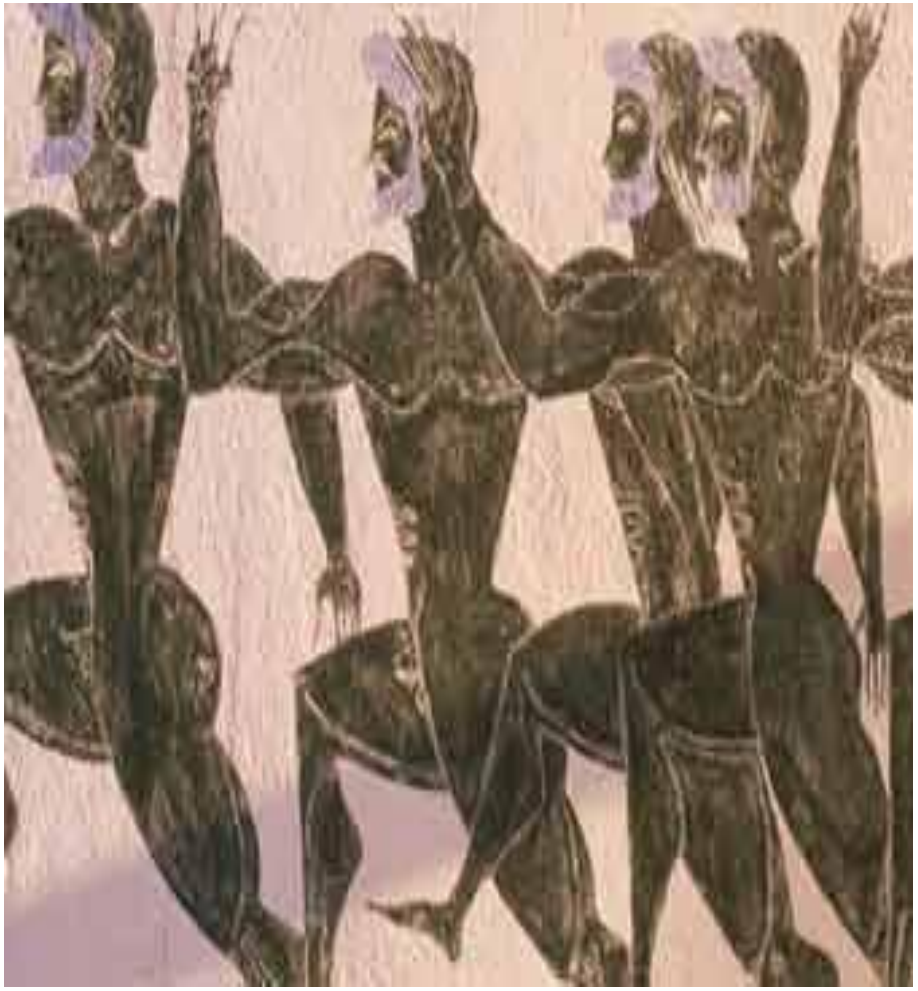

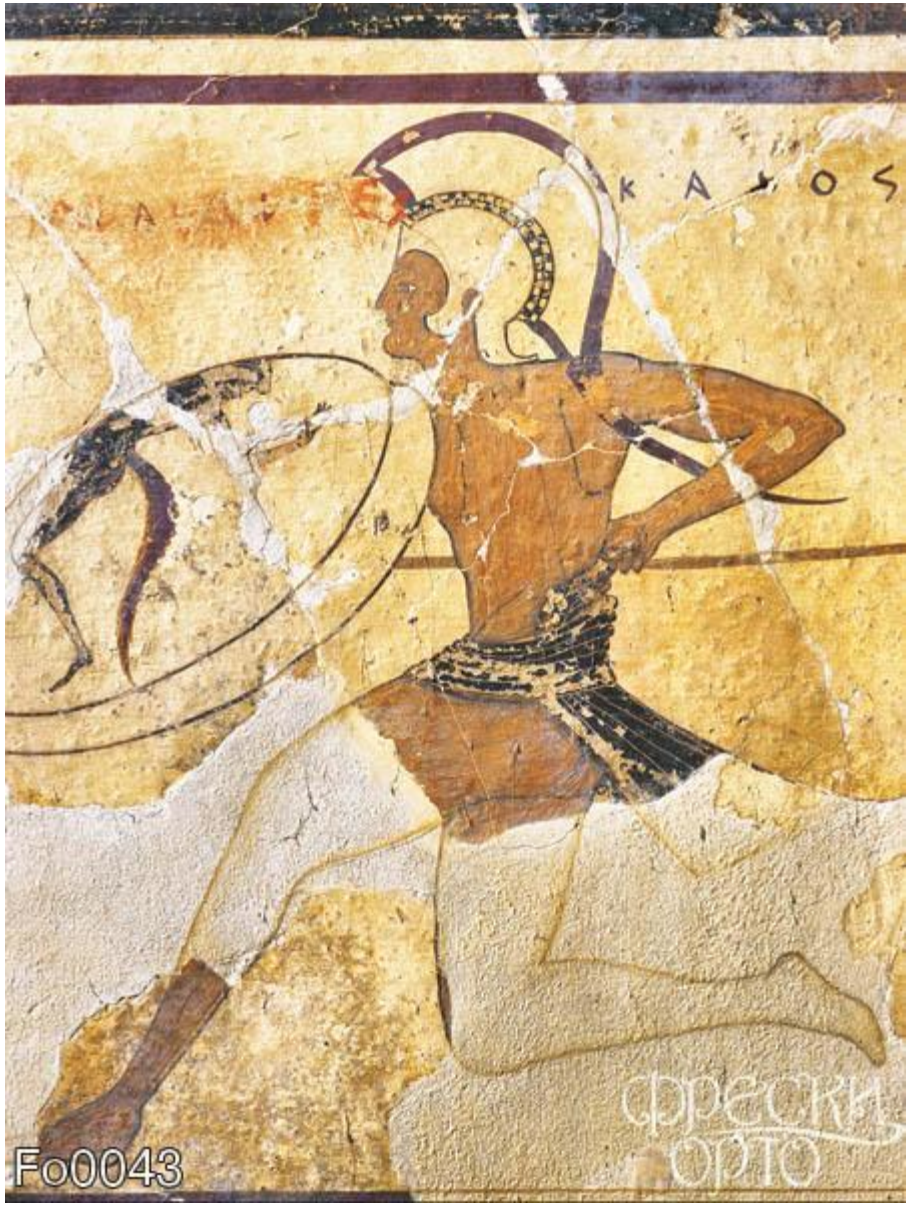
Fo0043
фрески
орто

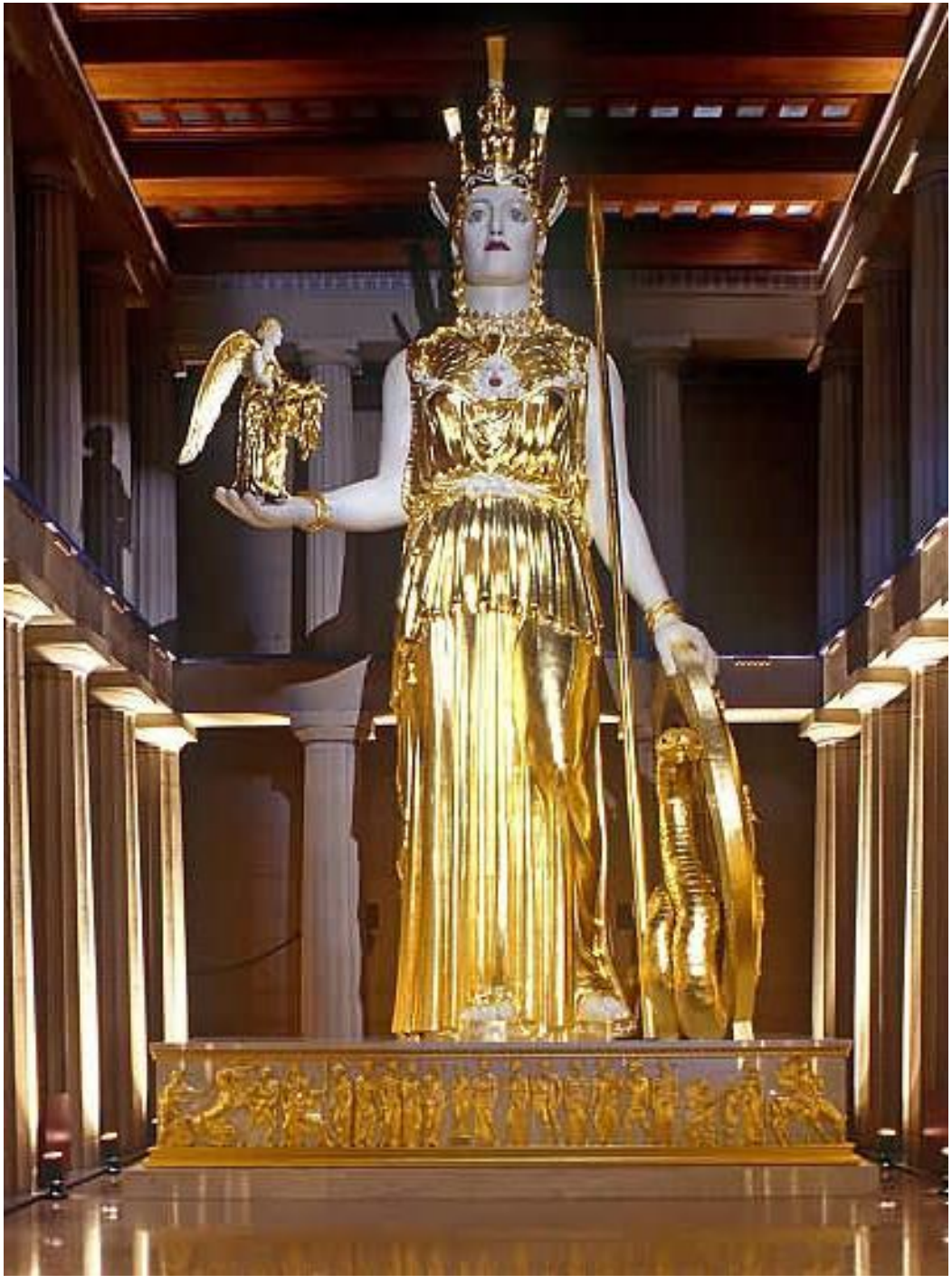

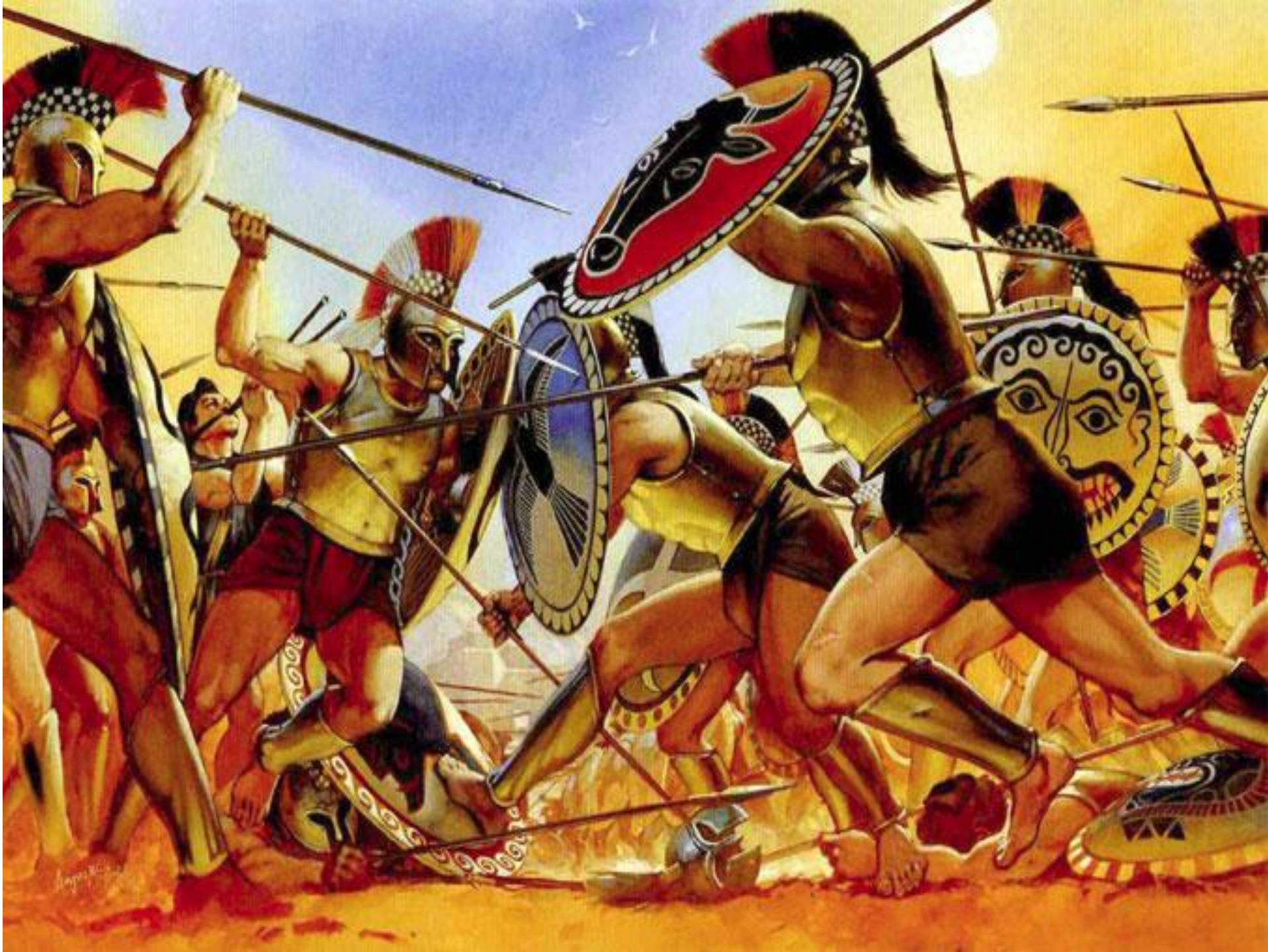

Что мы можем узнать по этой карте?

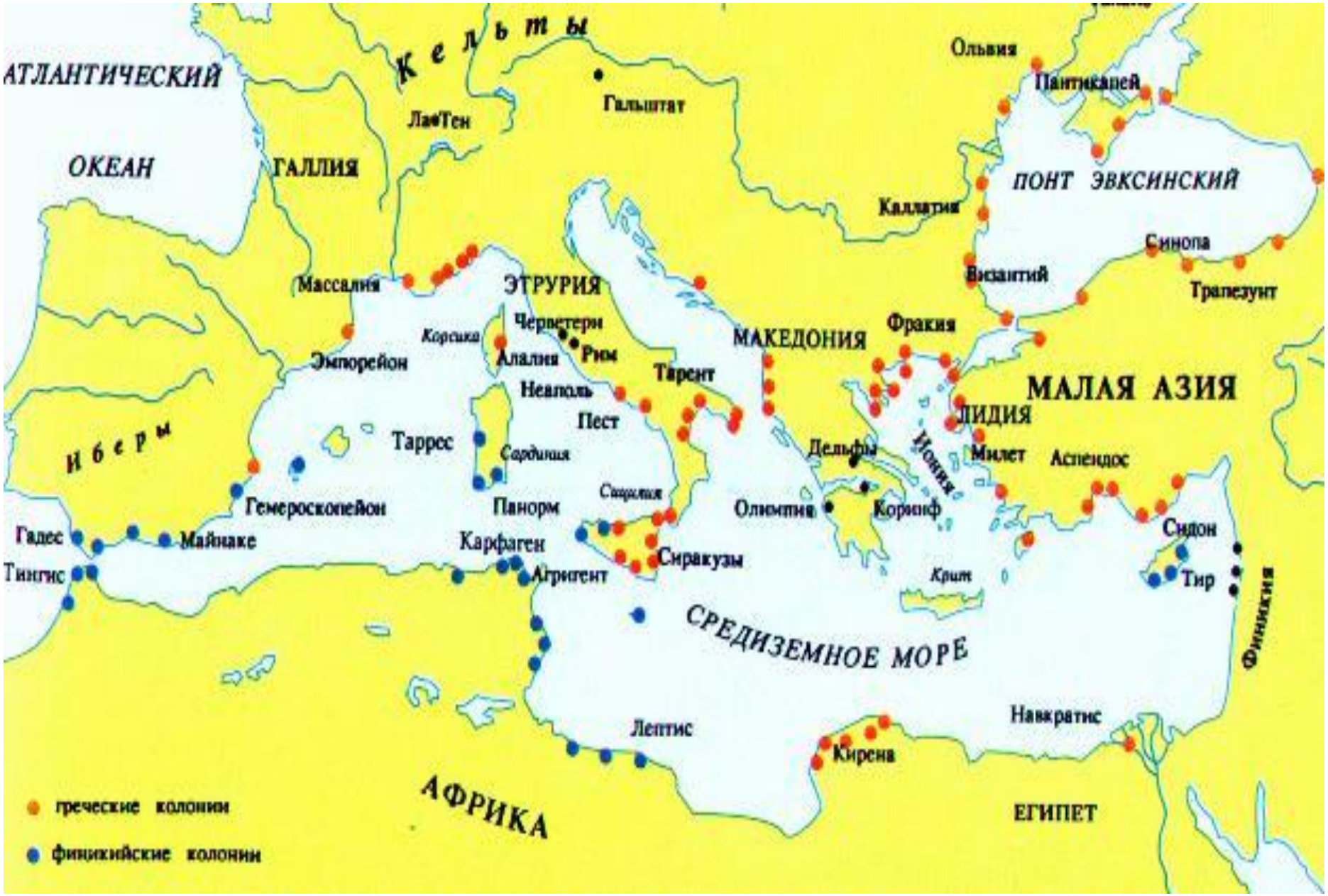

Греческие колонии.

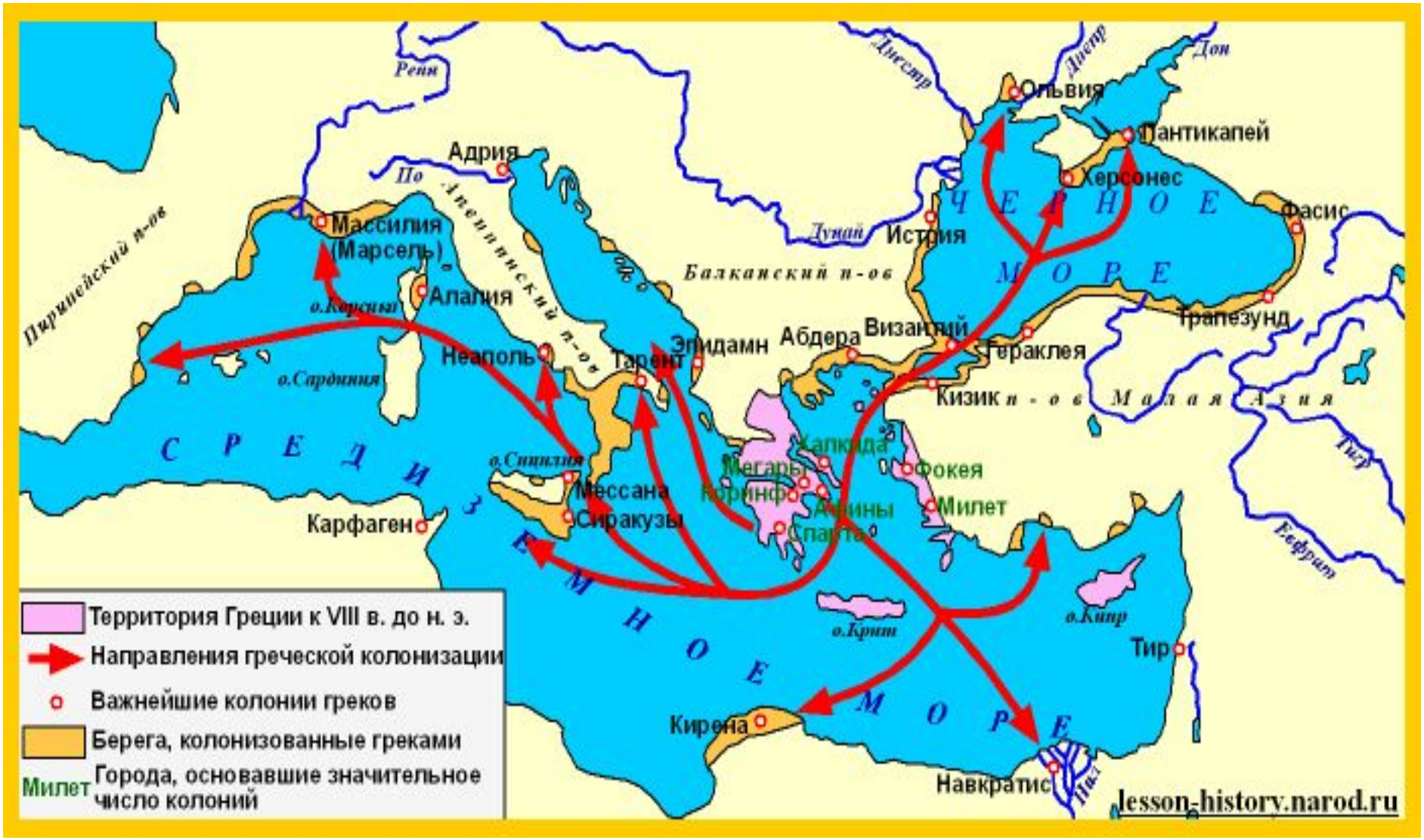

???

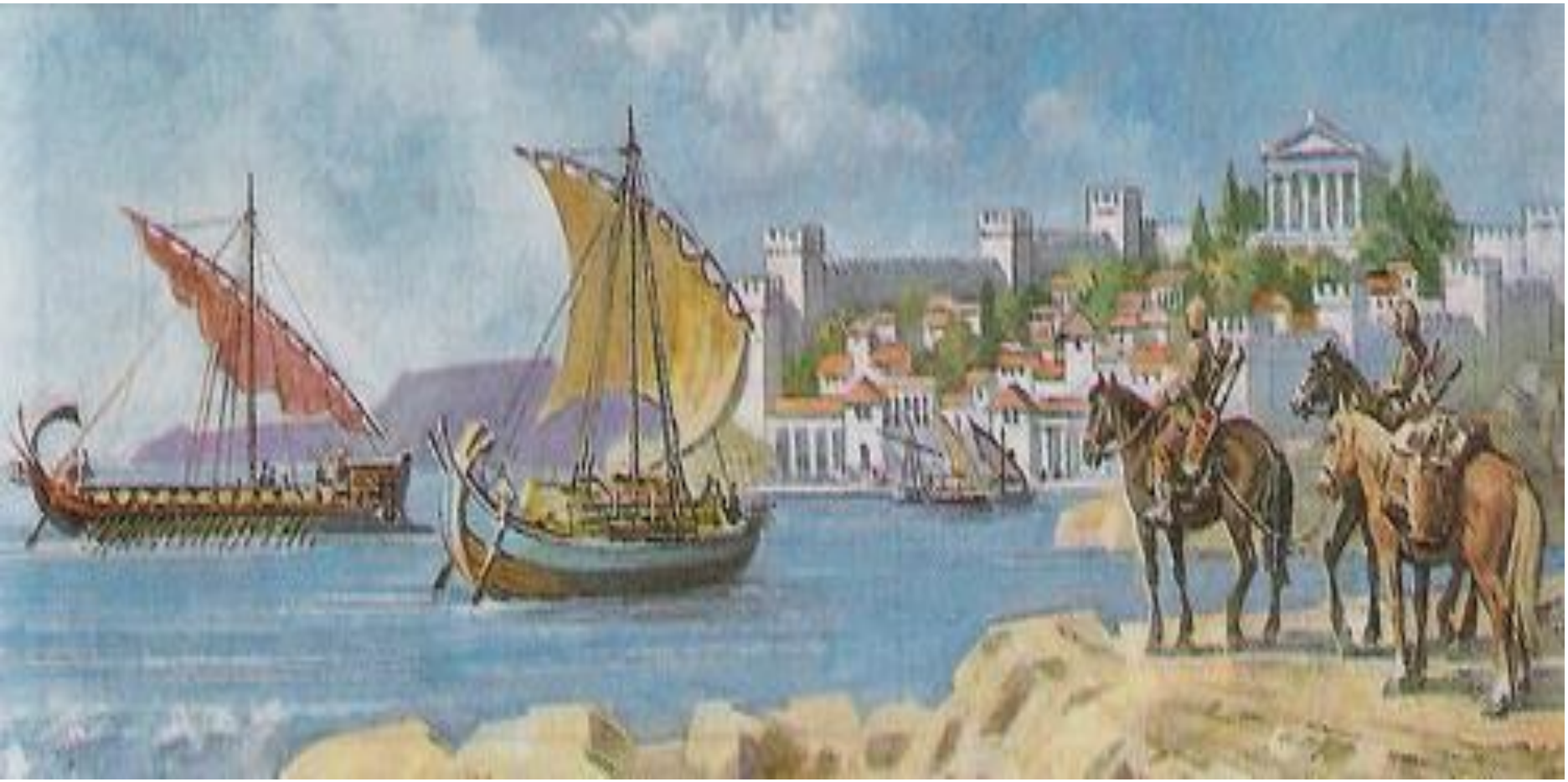

- **Сформулируйте 1 пункт п.32 в повествовательном предложении.**

Продолжи ситуацию.

- **Группа 1:** рассказ крестьянина.

« Я бедный крестьянин, земля моя и скупа и неплодородна и поэтому ... ».

- **Группа 2:** рассказ торговца.

«Я - торговец. Мне говорили, что за морем можно выгодно…»

- **Группа 3:** рассказ ремесленника.

«Я- ремесленник, делаю красивые керамические вазы. Говорят, что их…»

- **Группа 4:** знатный гражданин.

« Я происхожу из знатного рода. Однажды верный слуга сообщил мне, что в городе восстал демос и ... ».

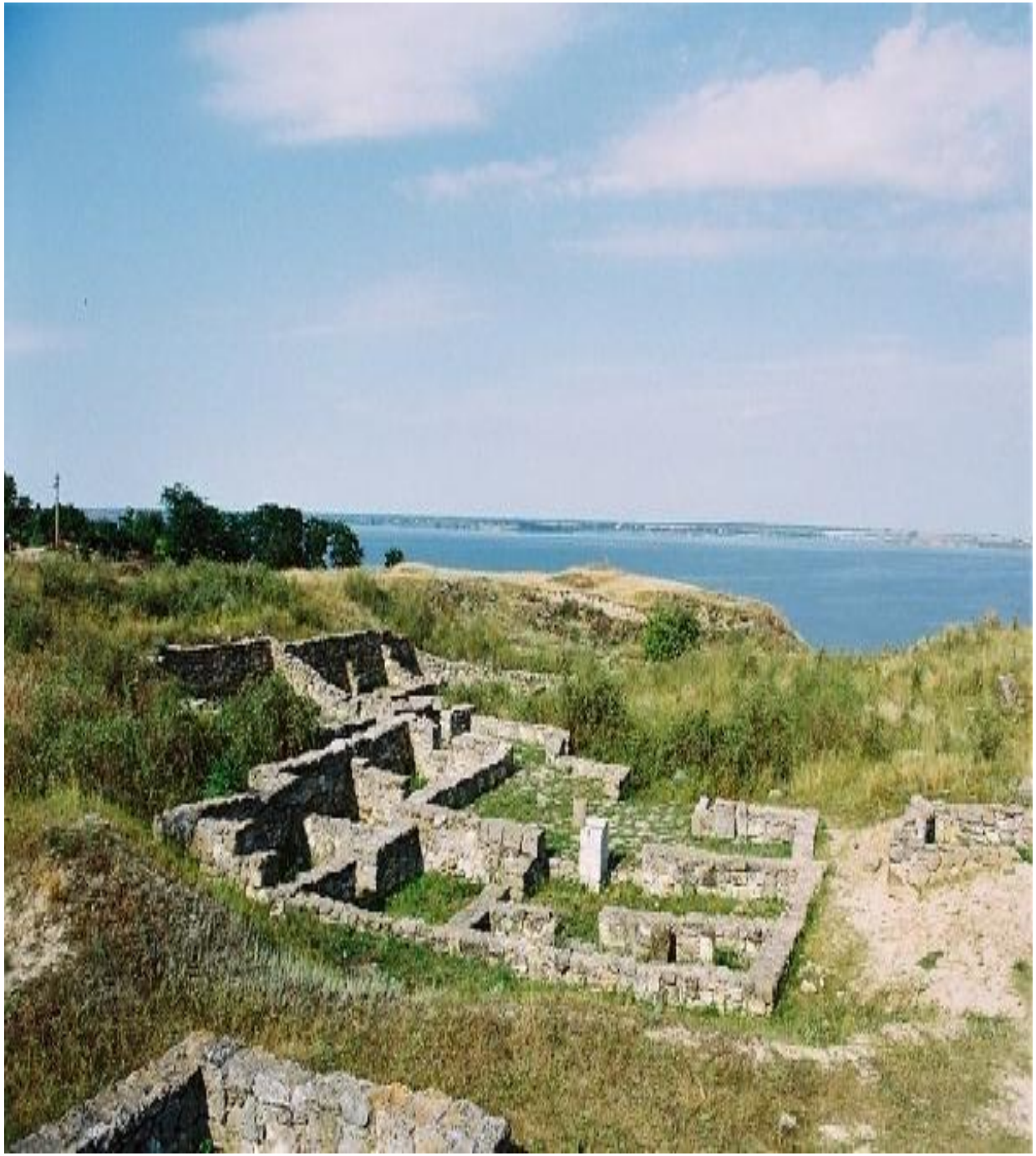

- **Опишите территории, где селились греки.**

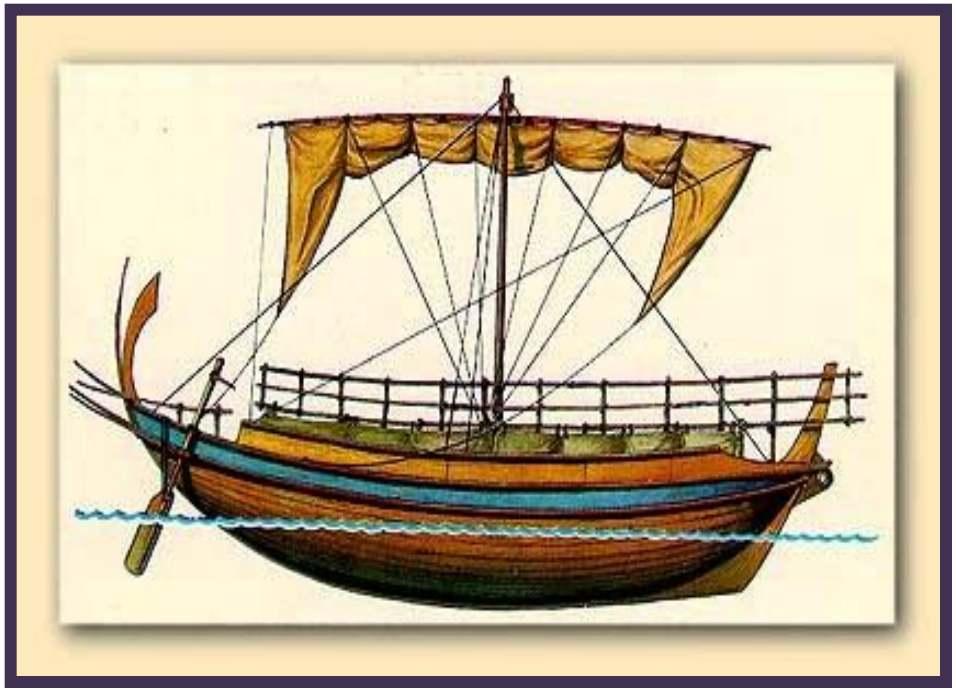

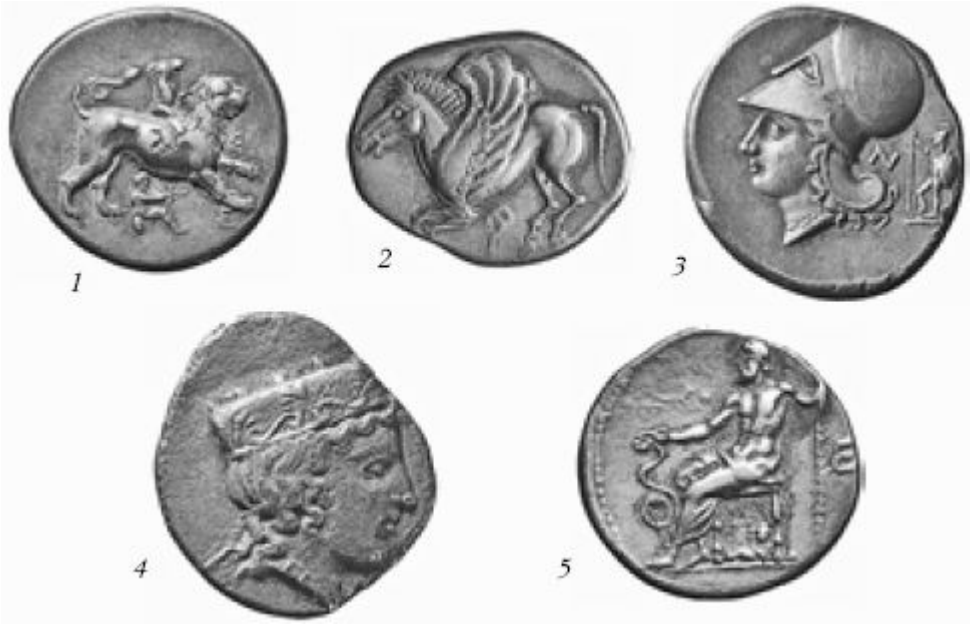

- **Допишите.**
- **Купцы из городов Греции везли в колонии…**
- **Купцы покупали в колониях…**

Прочитайте легенду о царе Скиле и ответьте на вопросы.

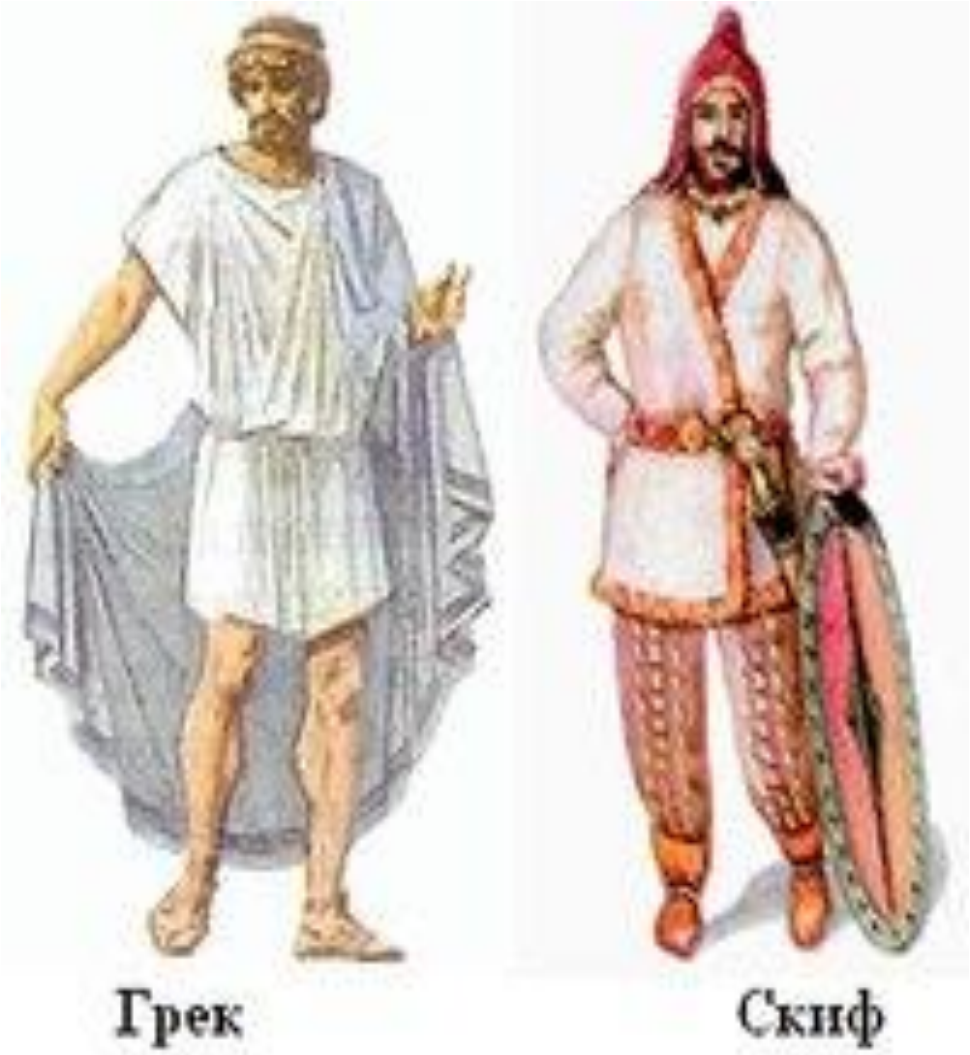

- Как греки изменили жизнь людей в Северном Причерноморье ?
- Как изменилась жизнь самих греков?

Олимпийские игры.

- **Работа по группам:**

1 группа: происхождение игр и подготовка к ним

2 группа: где проходили игры

3 группа: проведение игр

4 группа: награждение победителей и возвращение домой

Все группы составляют (письменно) словарь терминов и делают рисунок.

Проверь себя!

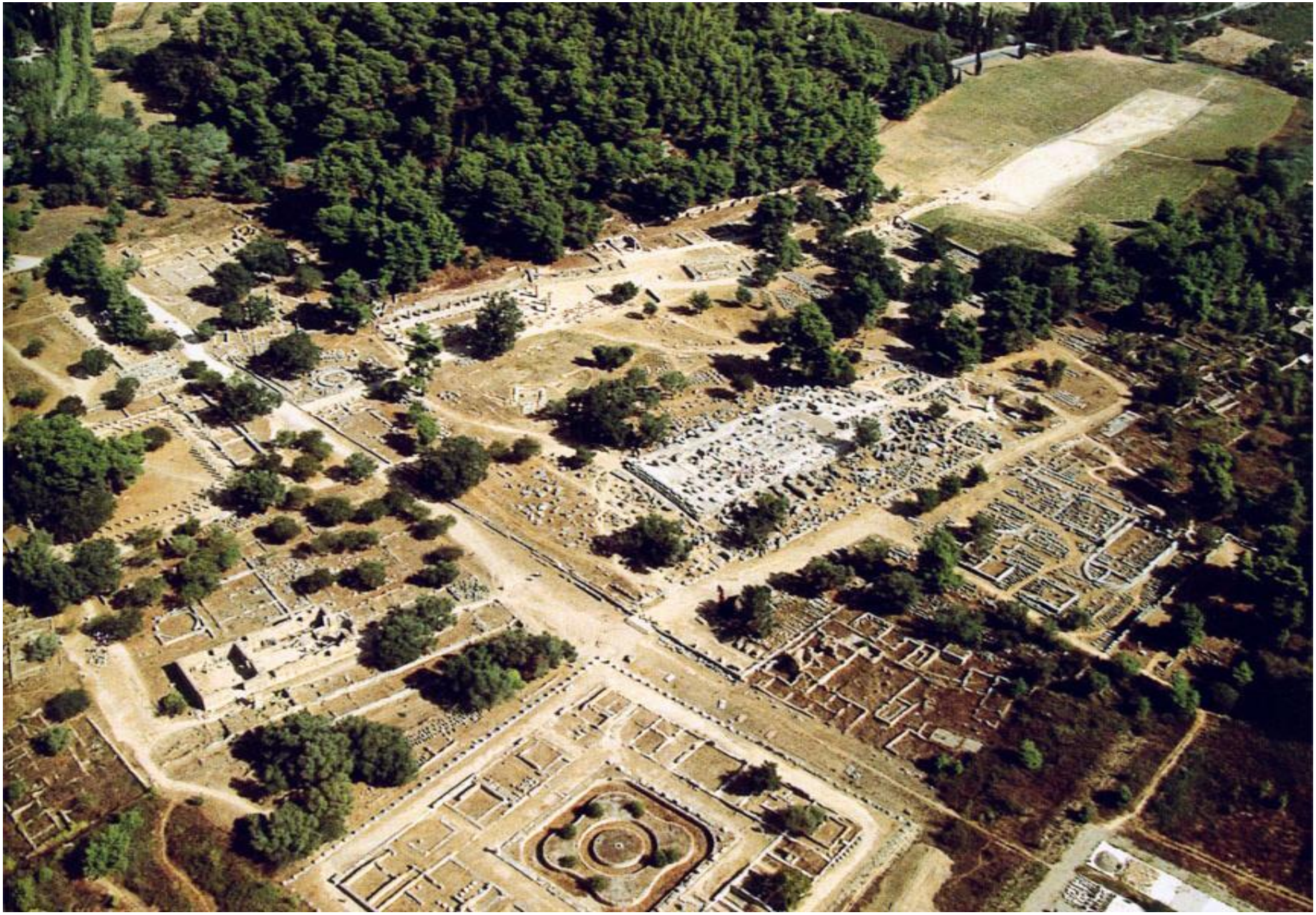

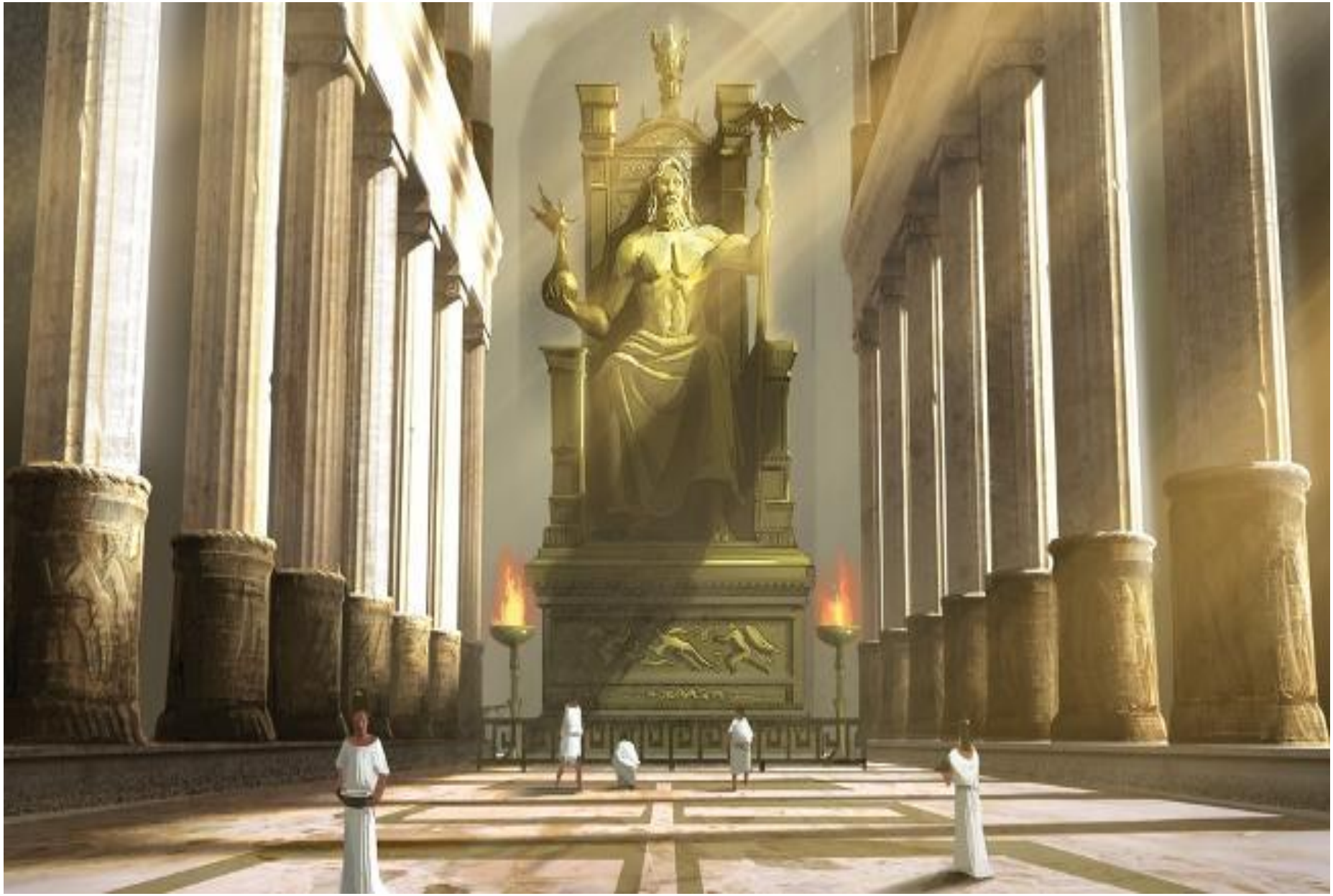

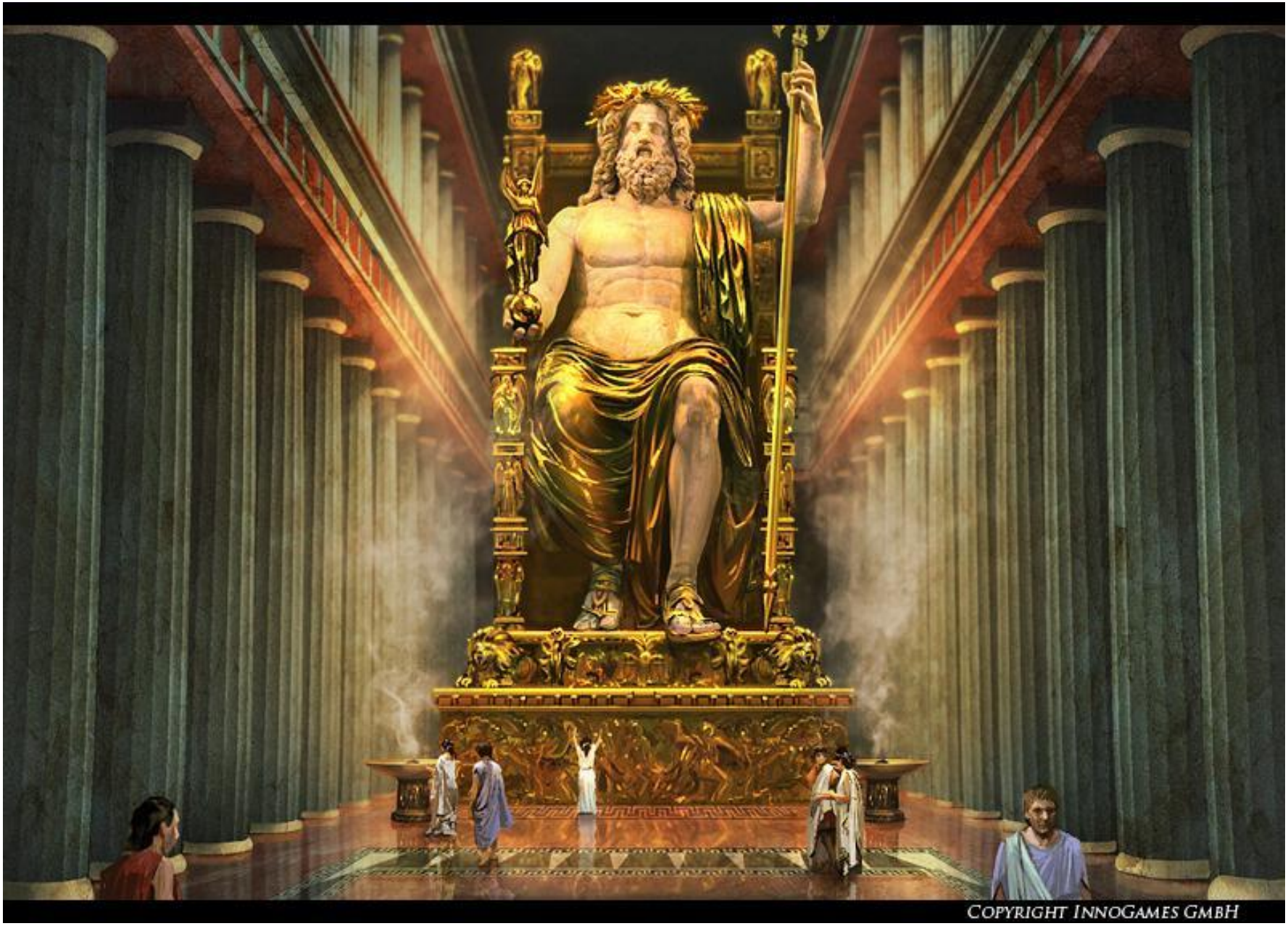
COPYRIGHT INNOGAMES GMBH

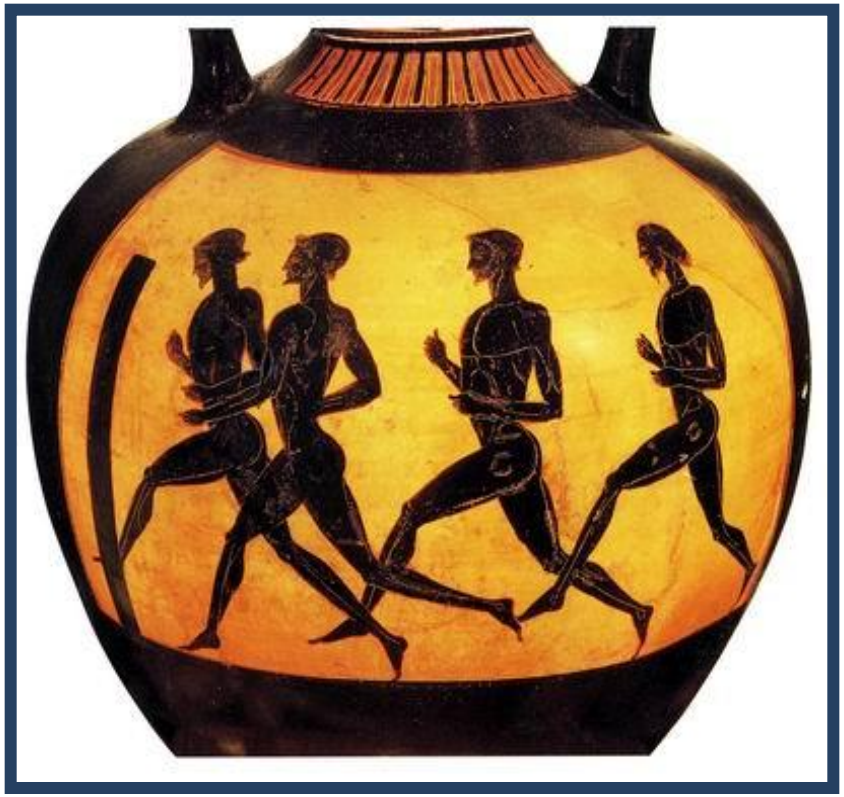

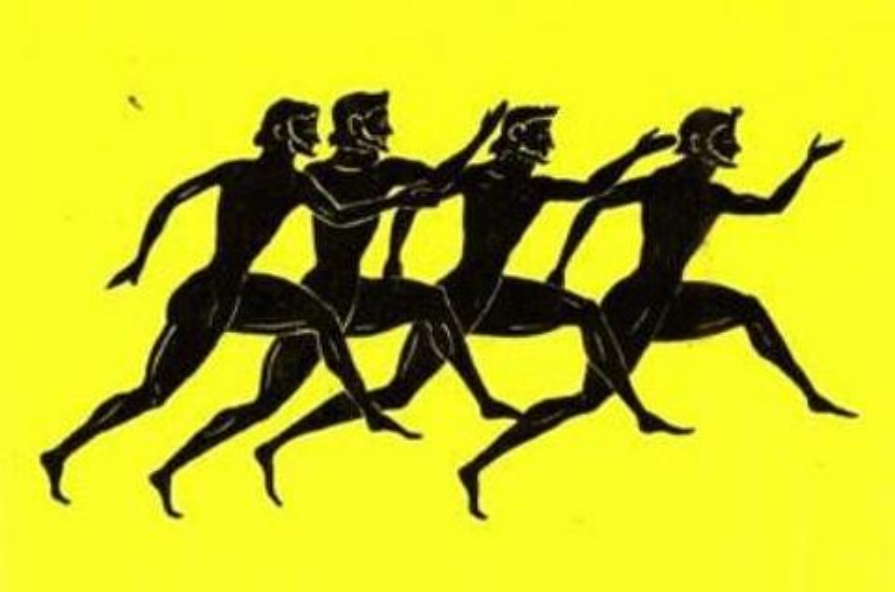

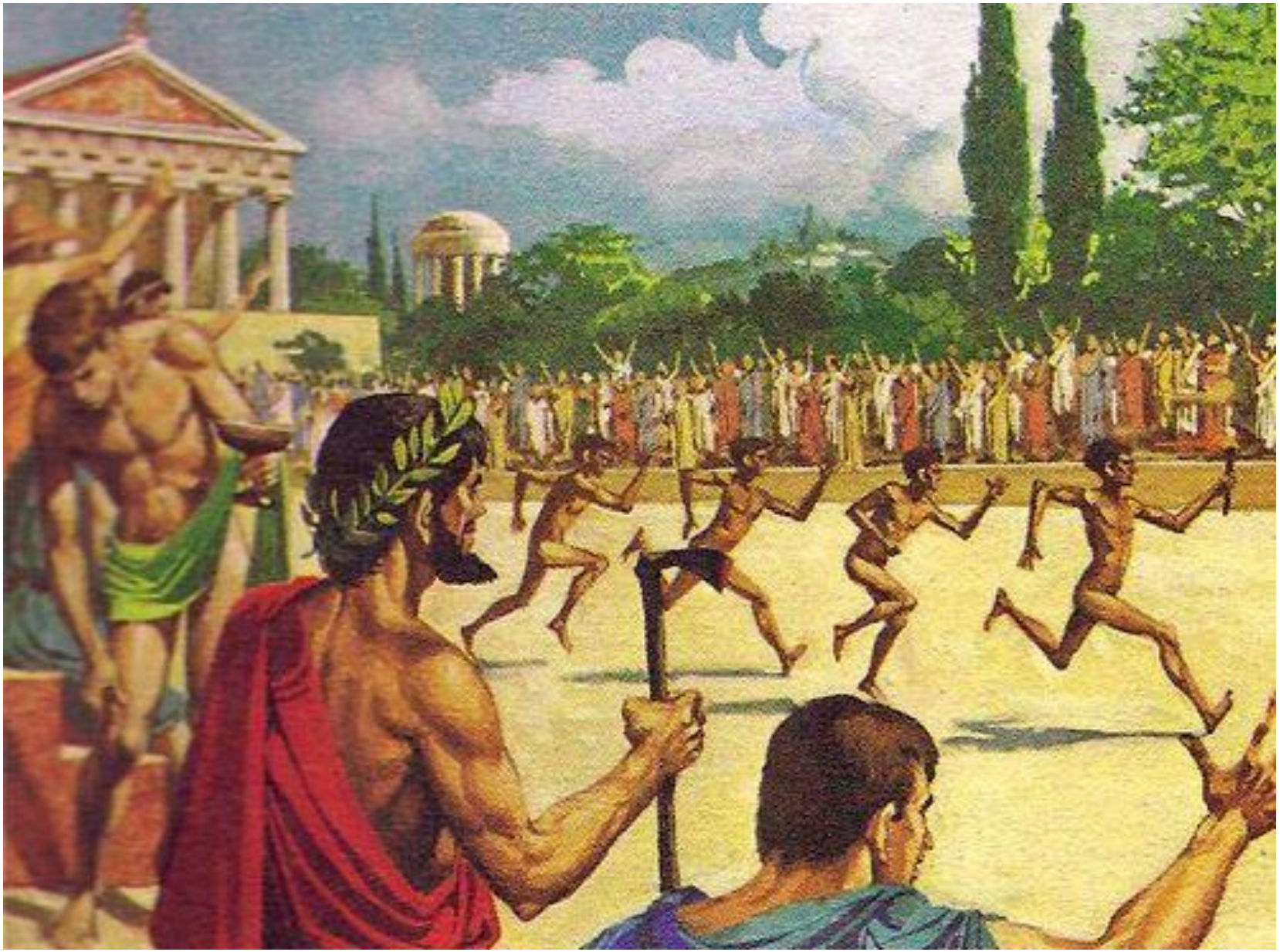

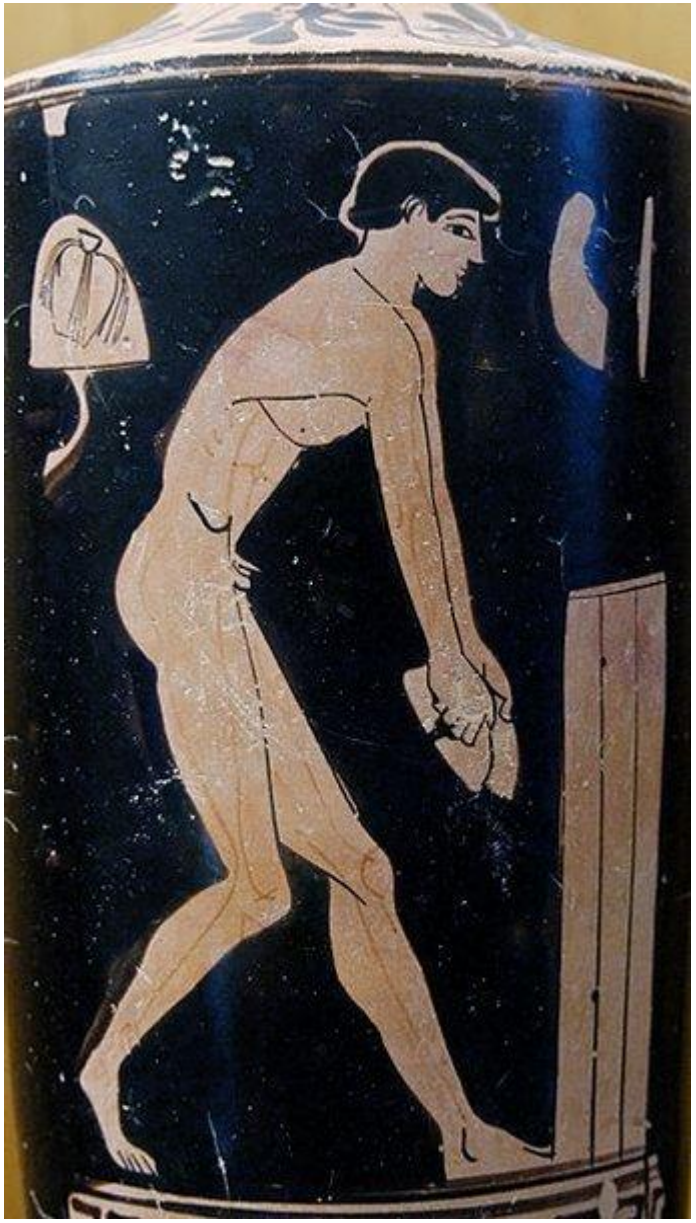

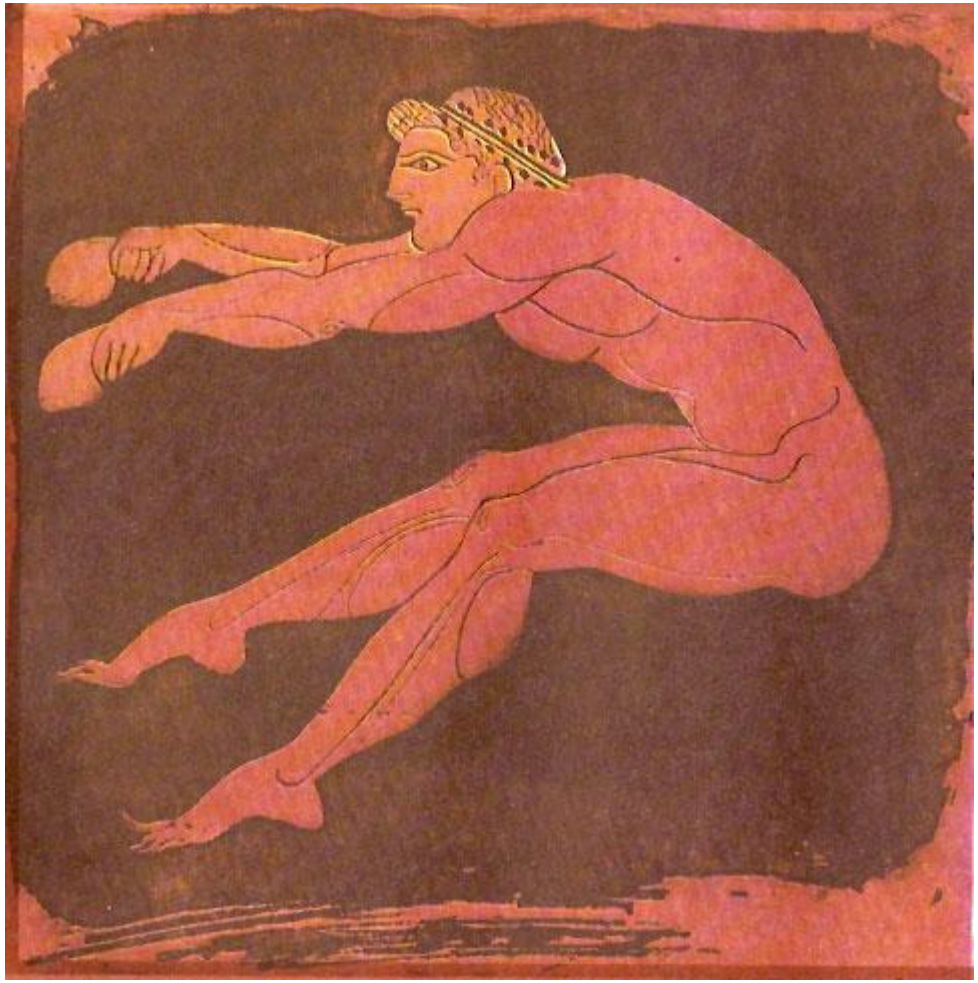

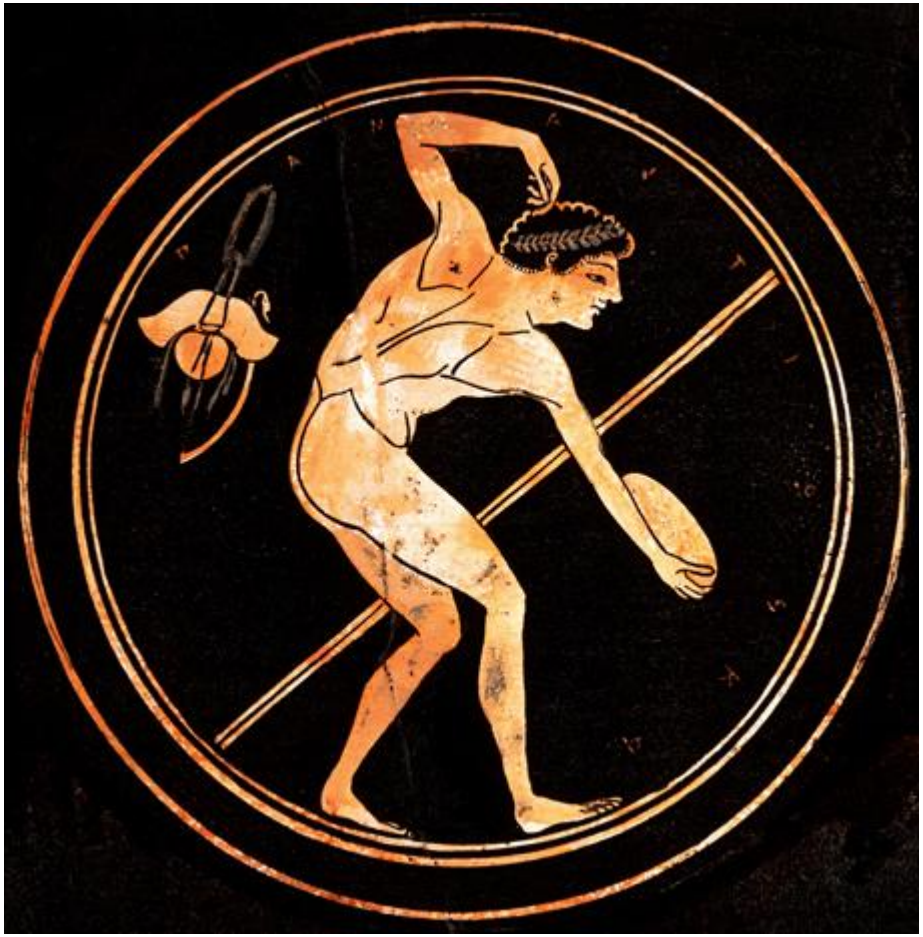

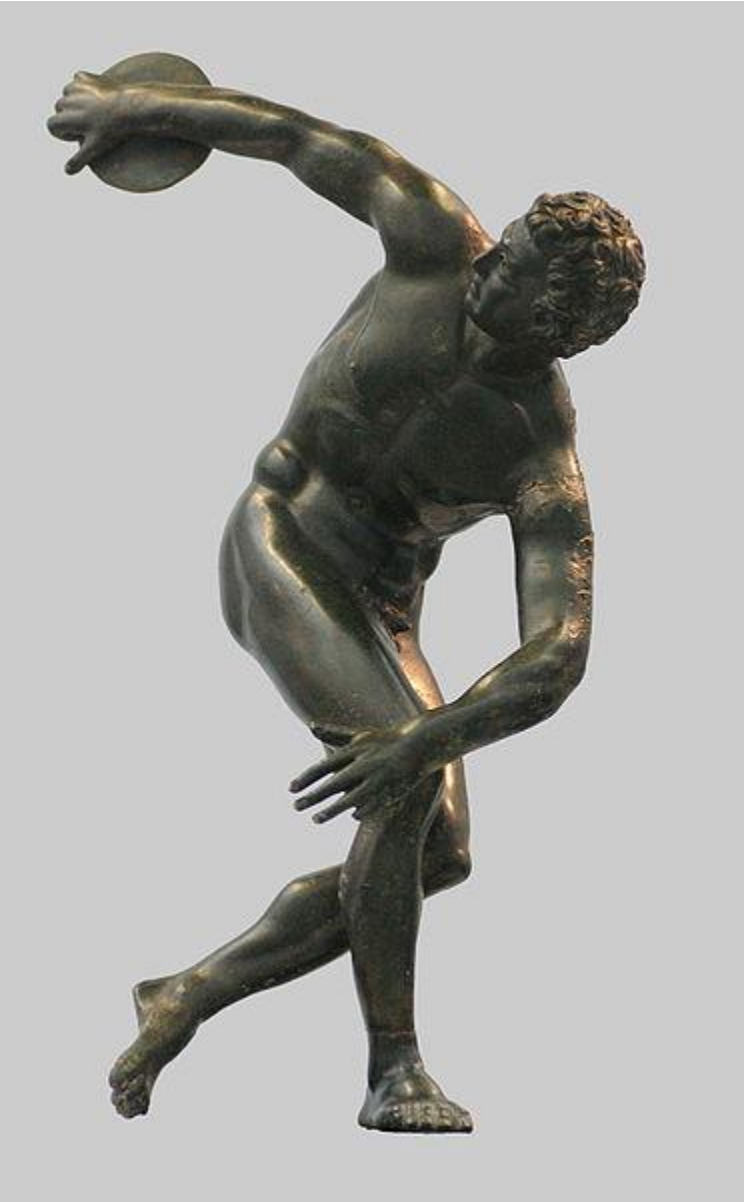

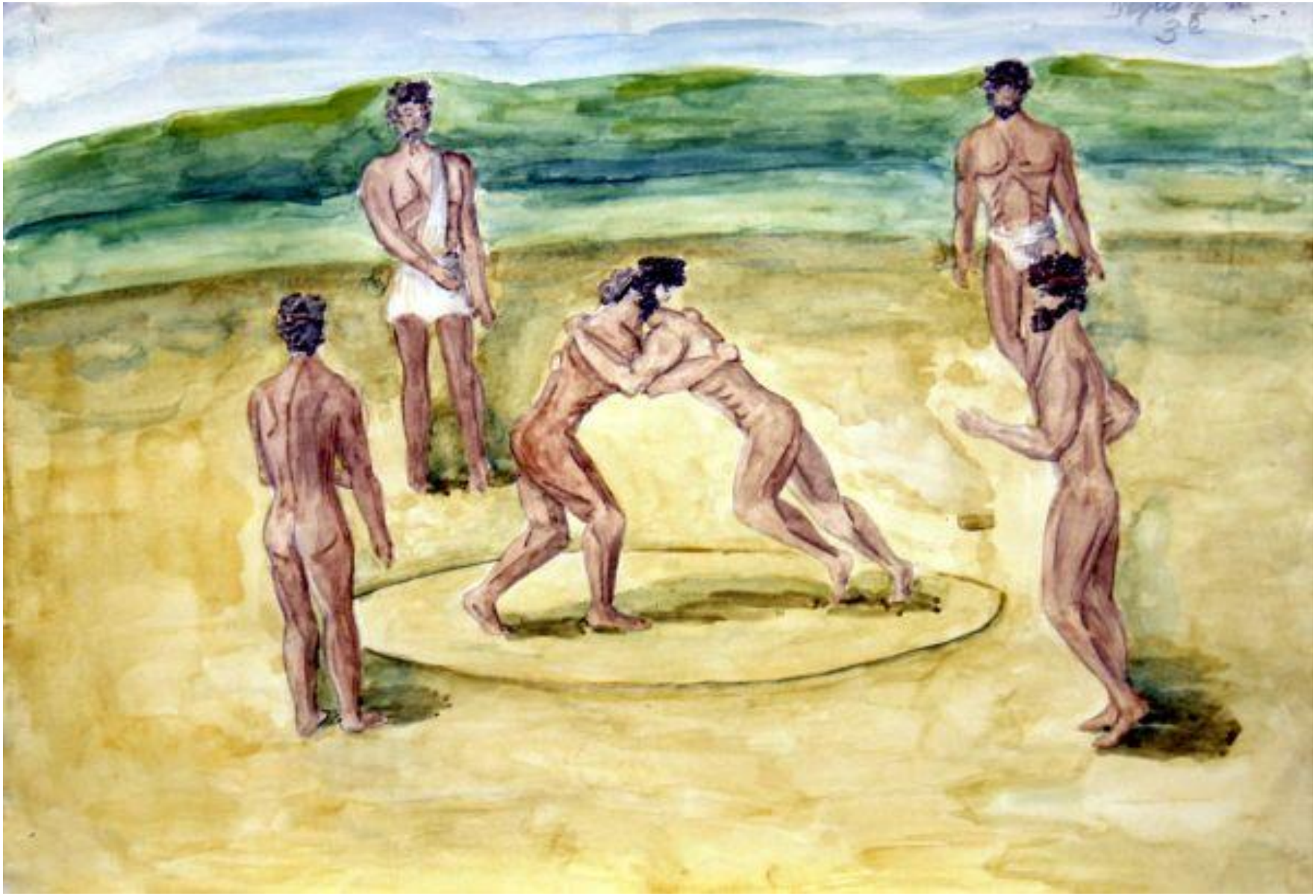

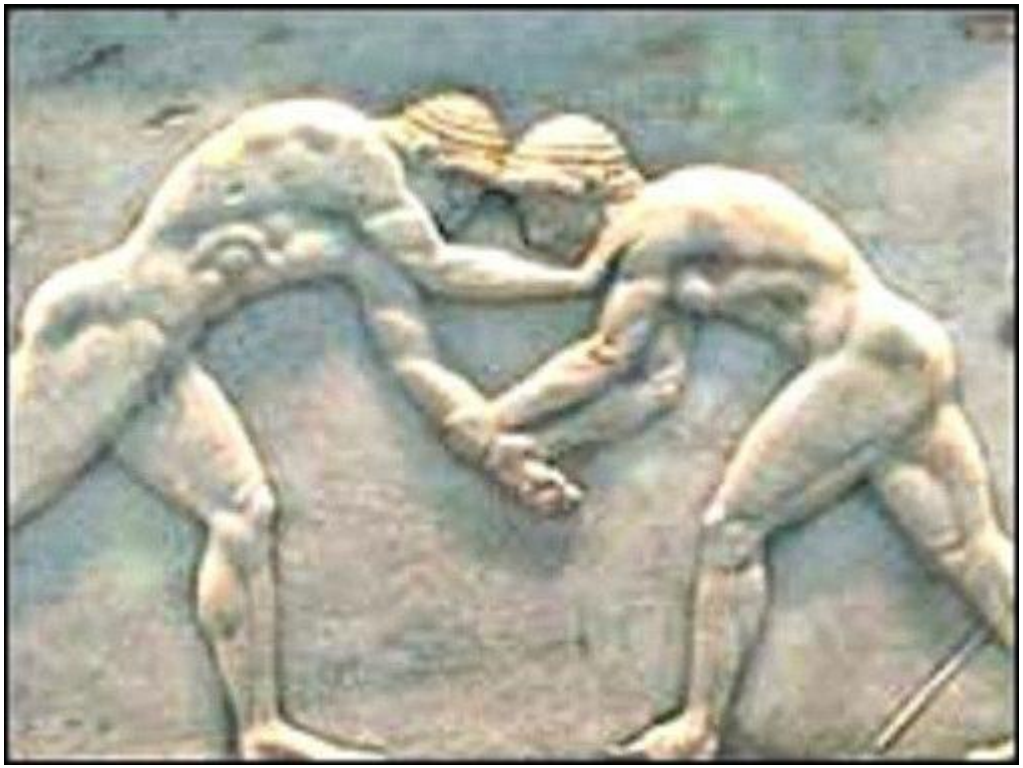

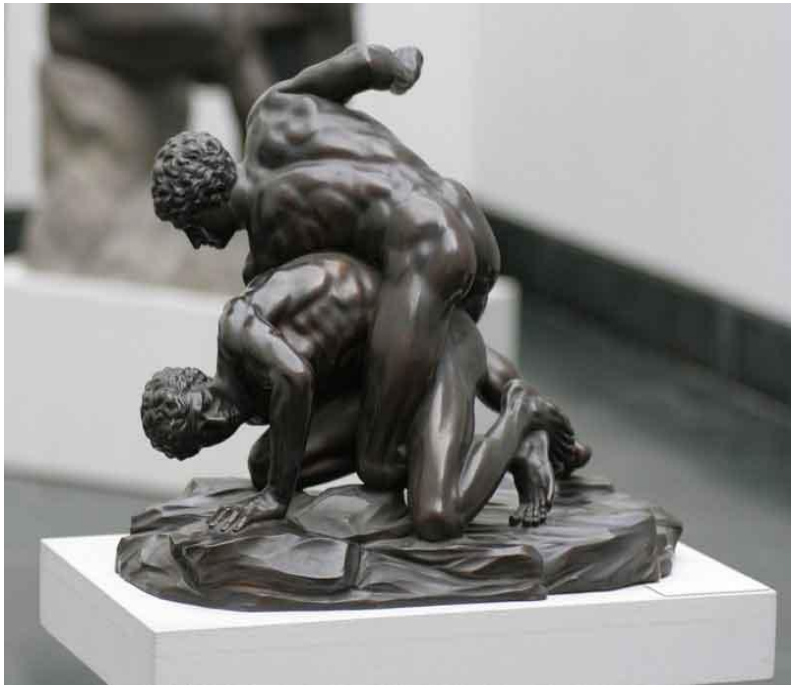

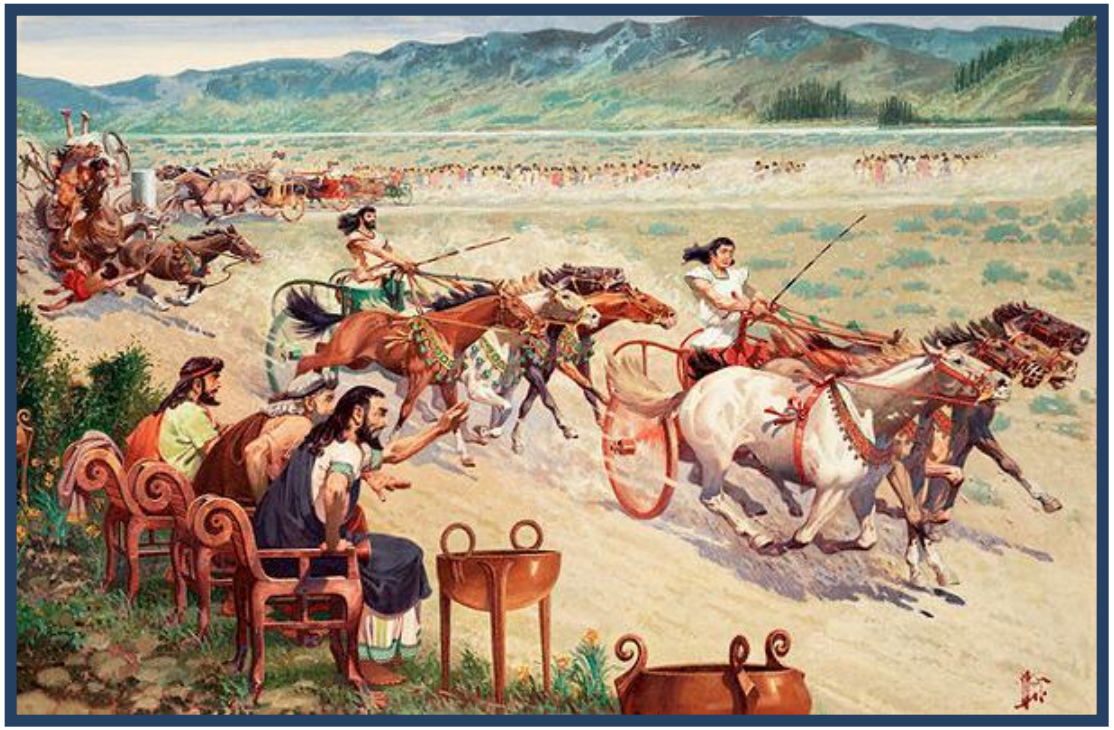

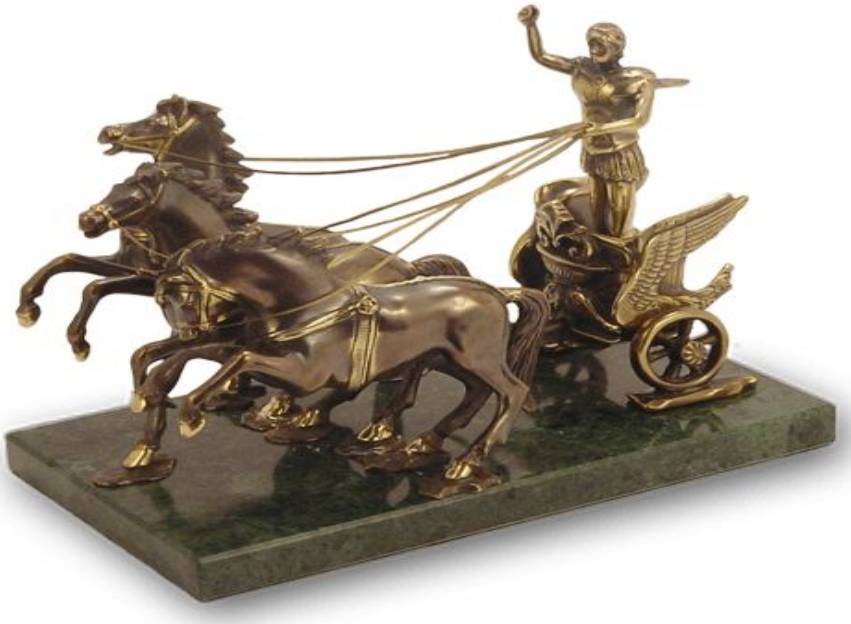

1. Arcadian picked hoplite, 364 BC
2. Elean picked hoplite, 364 BC

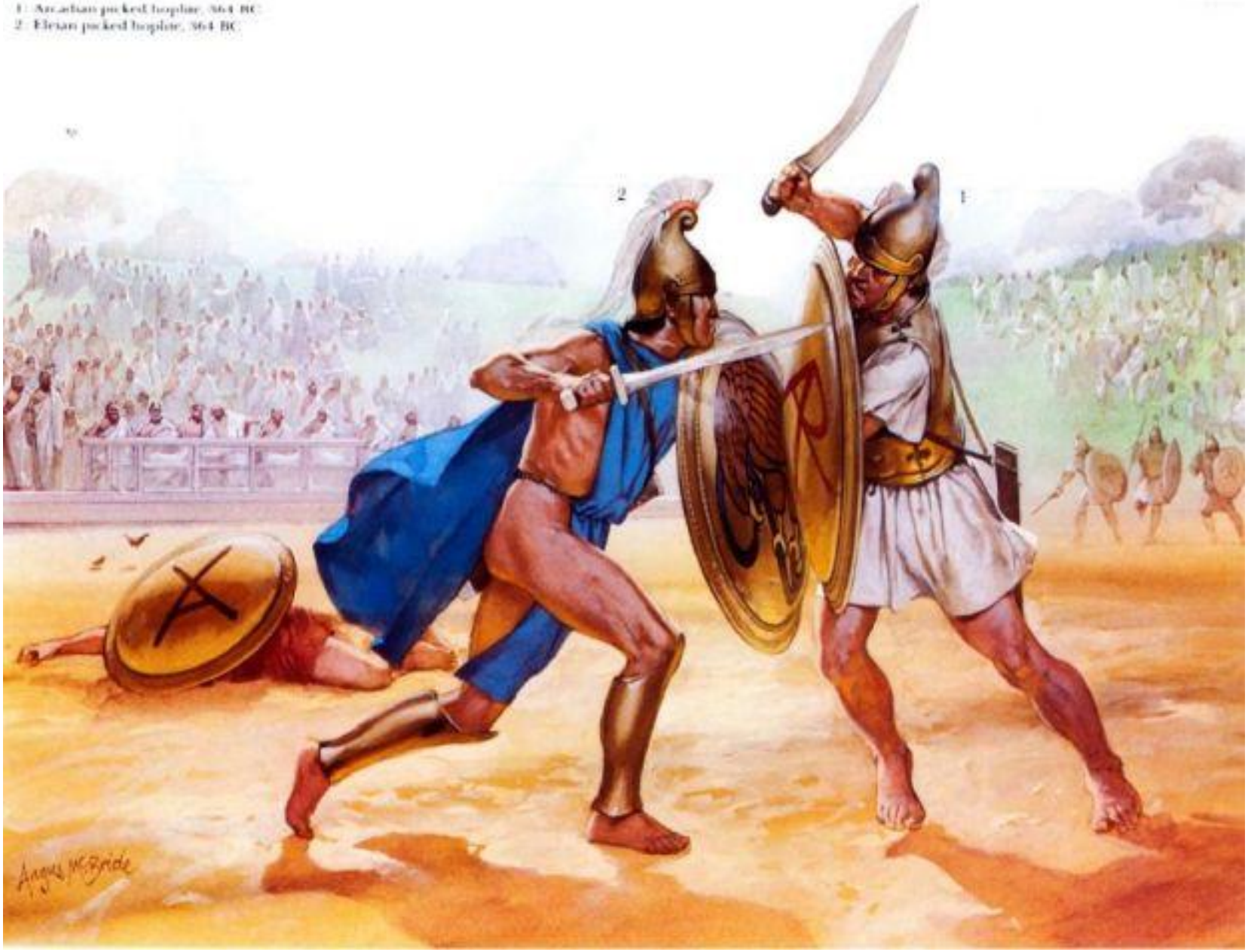

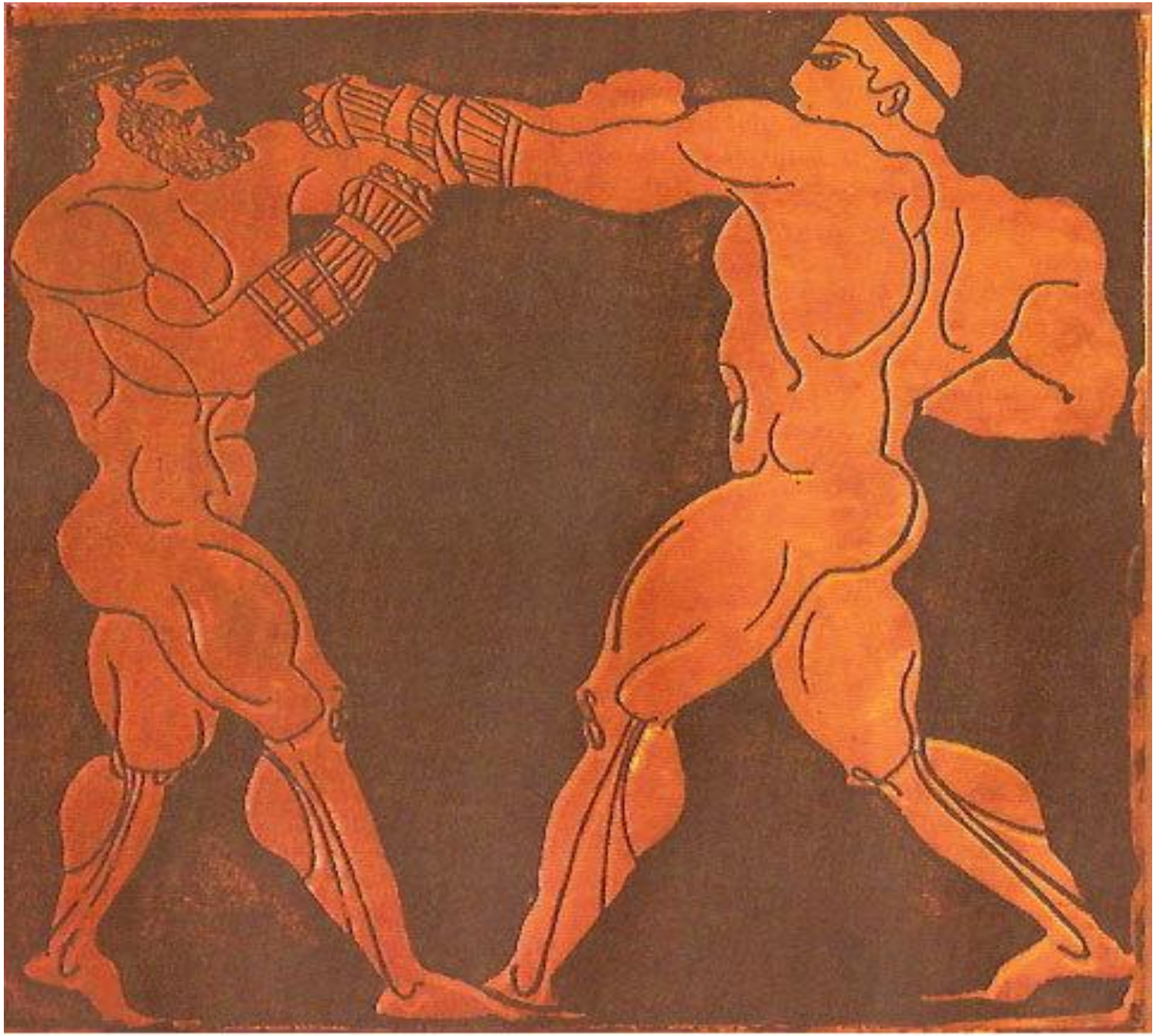

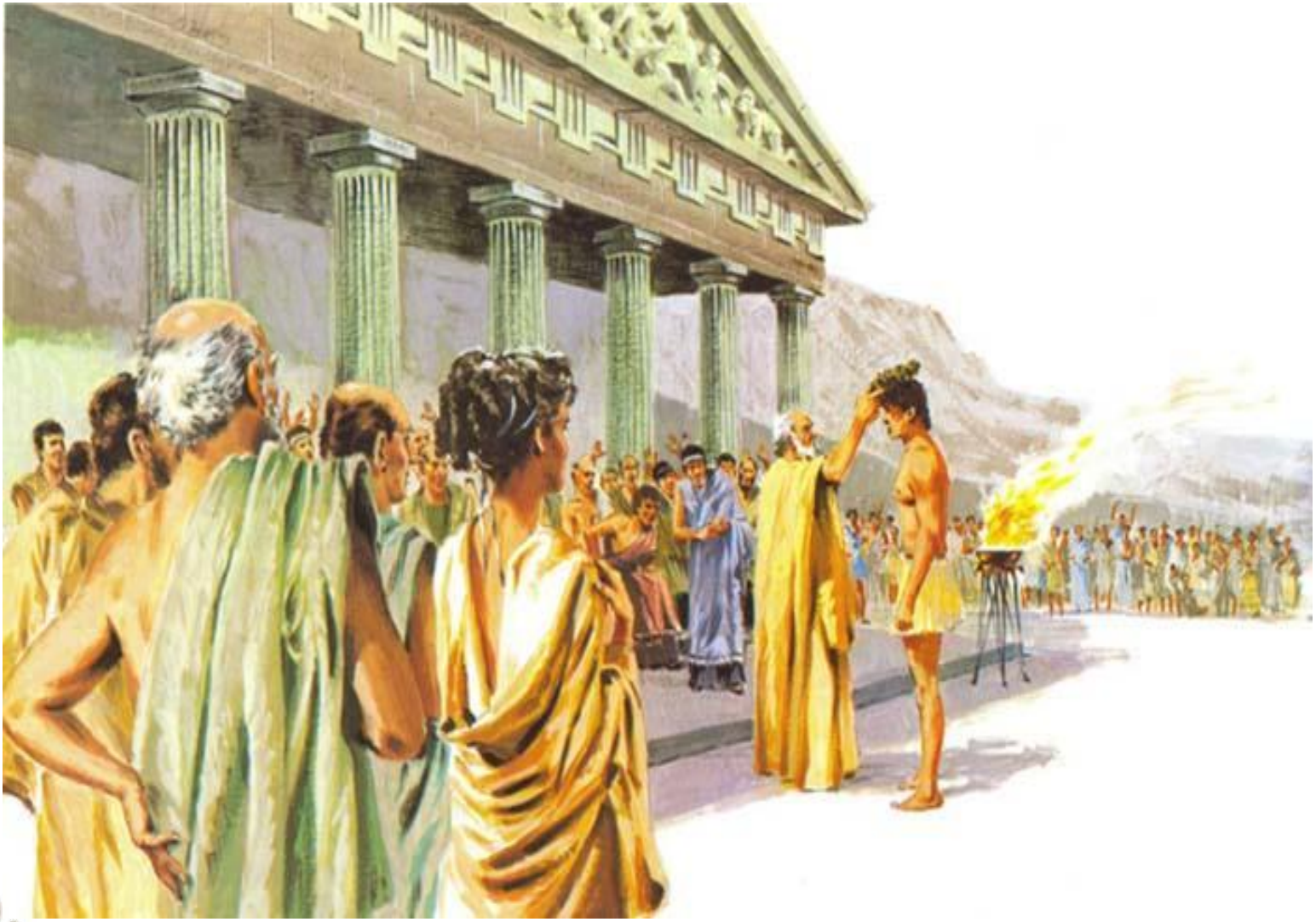

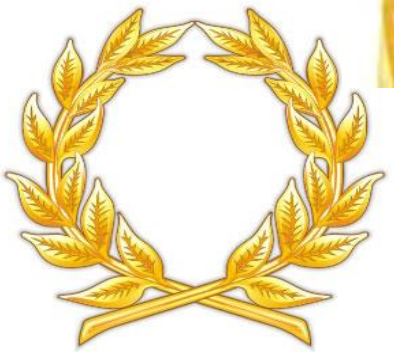

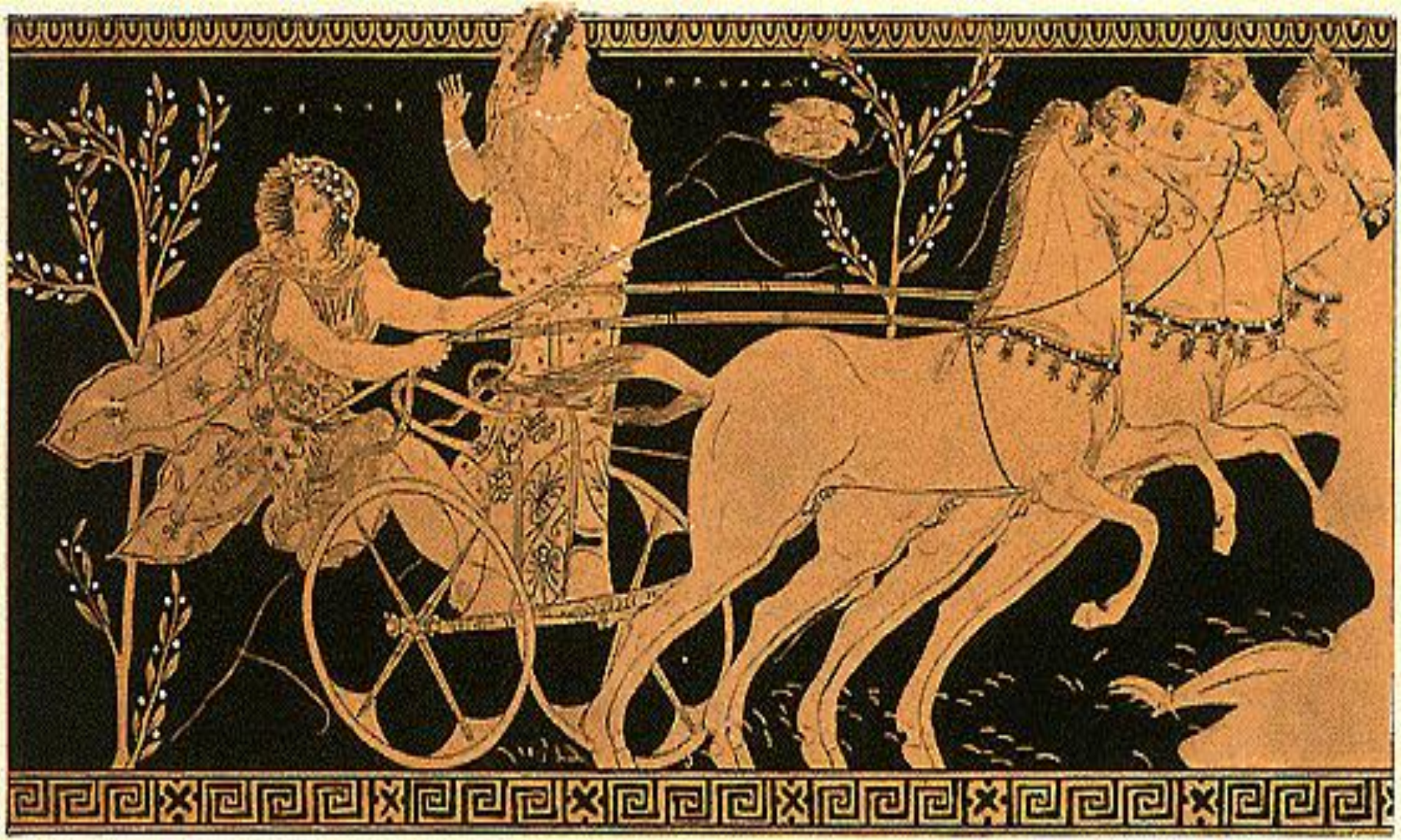

Pelops & Hippodamia, 5C BC Attic amphora . Photo © Maicar Förlag – GML

Задания.

- В чем сходство и в чем различия между современными и древнегреческими Олимпийскими играми?
- Напишите рассказ от имени победителя Олимпийских игр.

Греко-персидские войны. Найдите Персию. Определите причины войны.

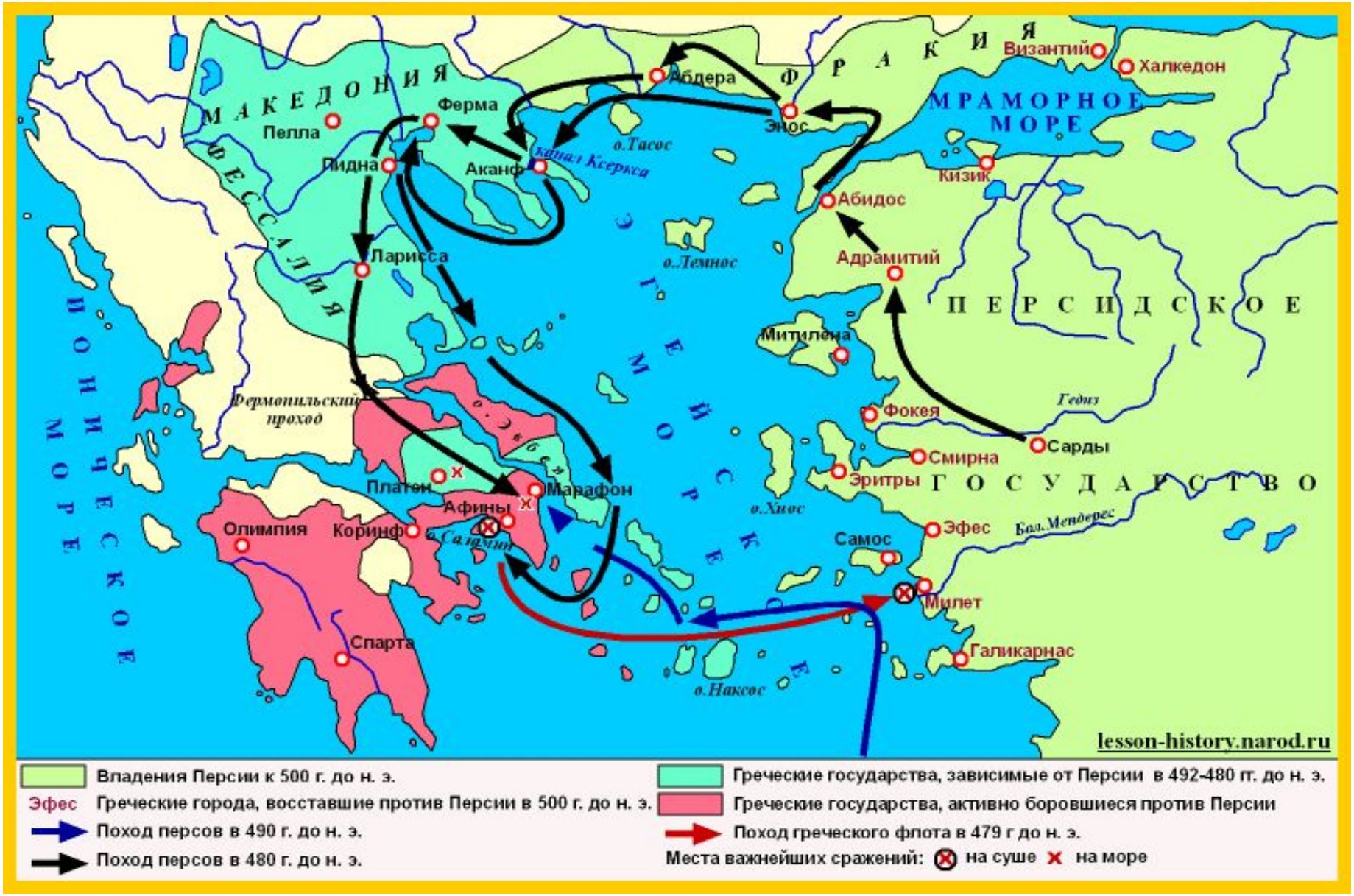

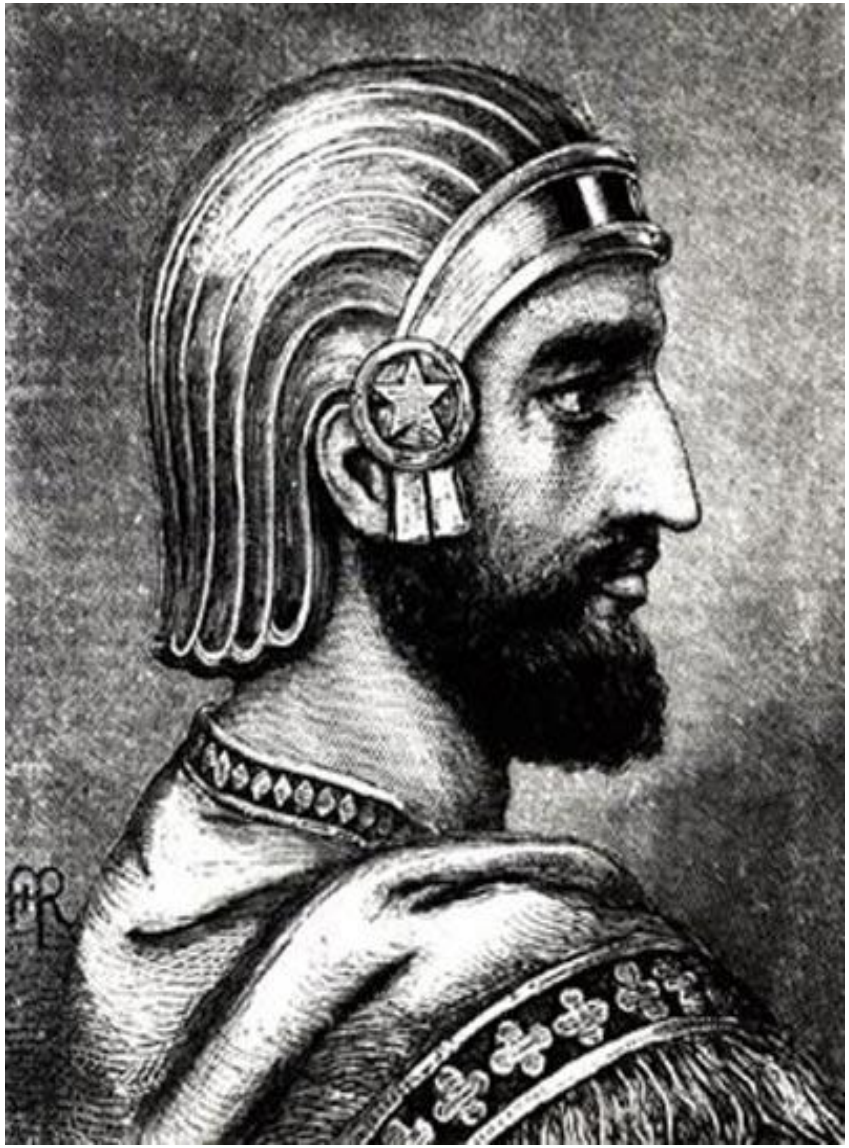

Дарий I

- Найдите в тексте слова, подтверждающие ваши утверждения.
- Как поступили греки?

Марафонская битва. 490 г. до н.э.

Проверь себя. Сколько лет назад это было?

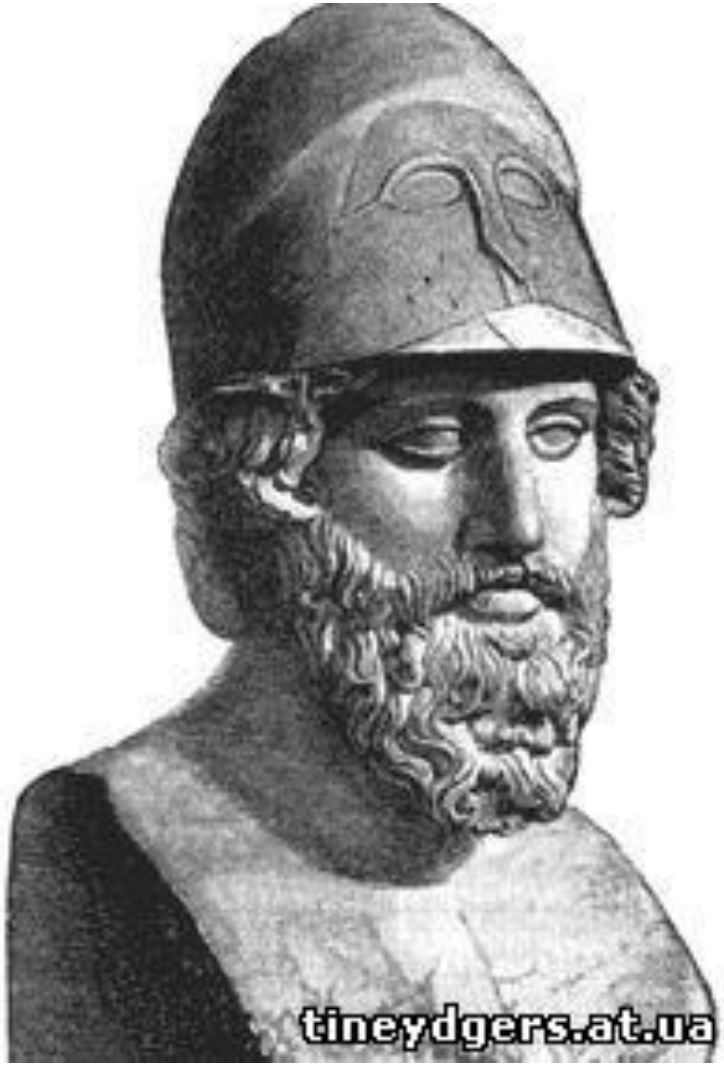

Мильтиад

Прочитайте текст.

«Если мы не вступим в бой, то возникнет великий раздор, который смутит умы афинян и склонит наших сограждан покориться персам...»

- **Что вы можете сказать о настроениях греков перед боем?**

Сравните вооружение воинов

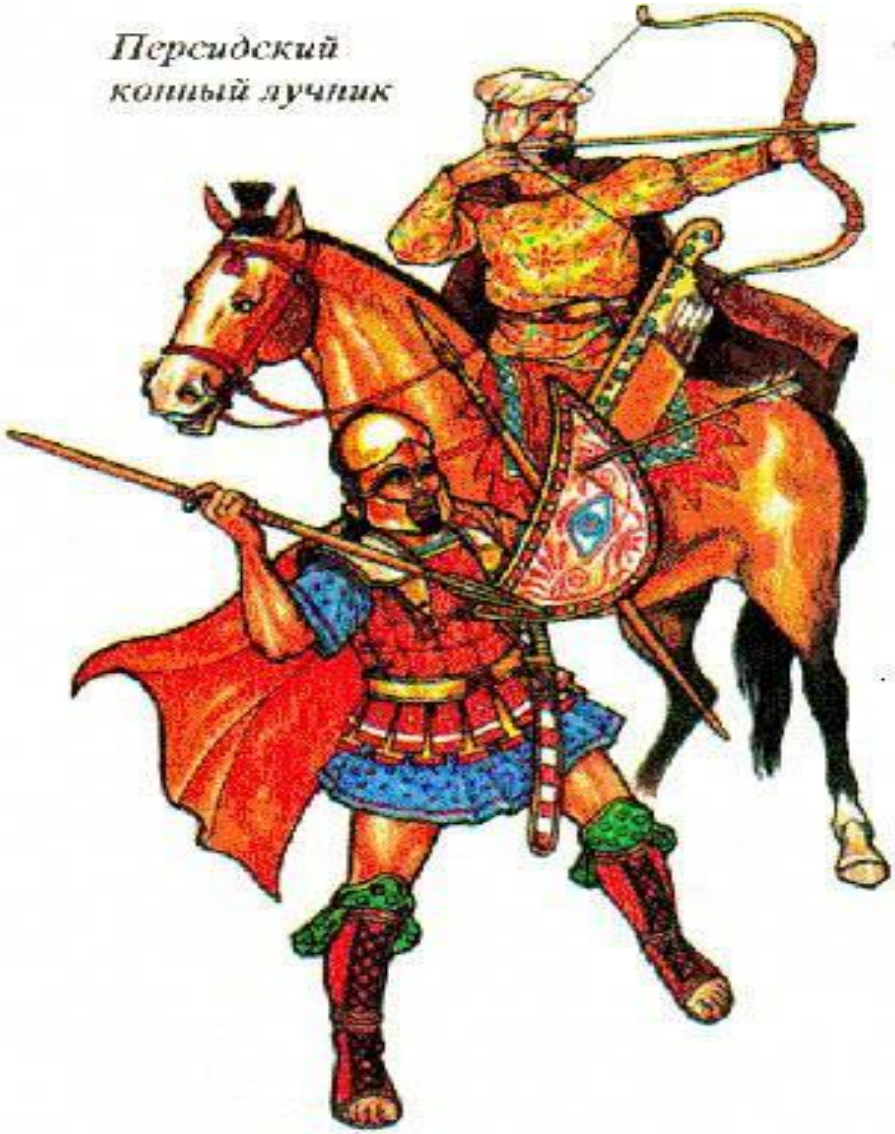

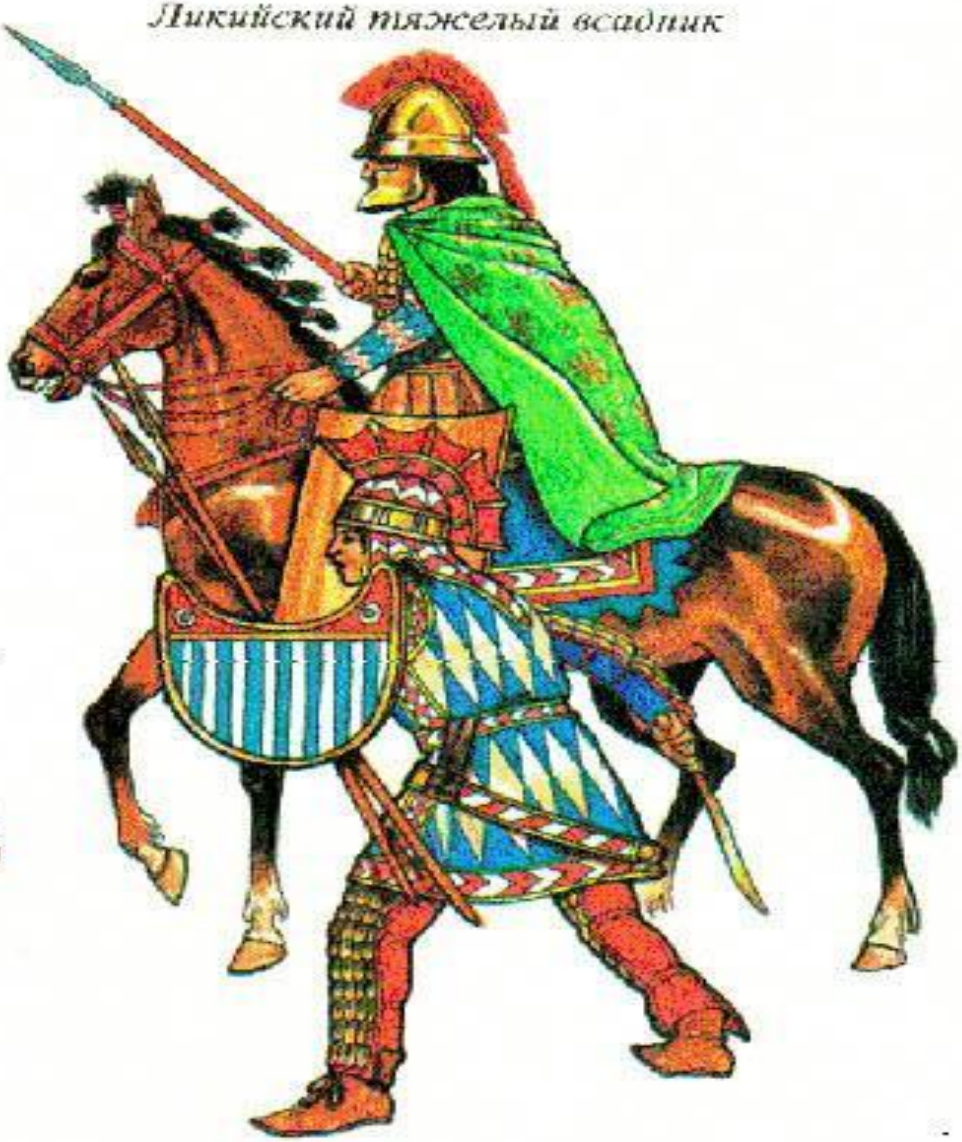

Греческий наемник-пельтаст

Фригийский тяжелый пехотинец

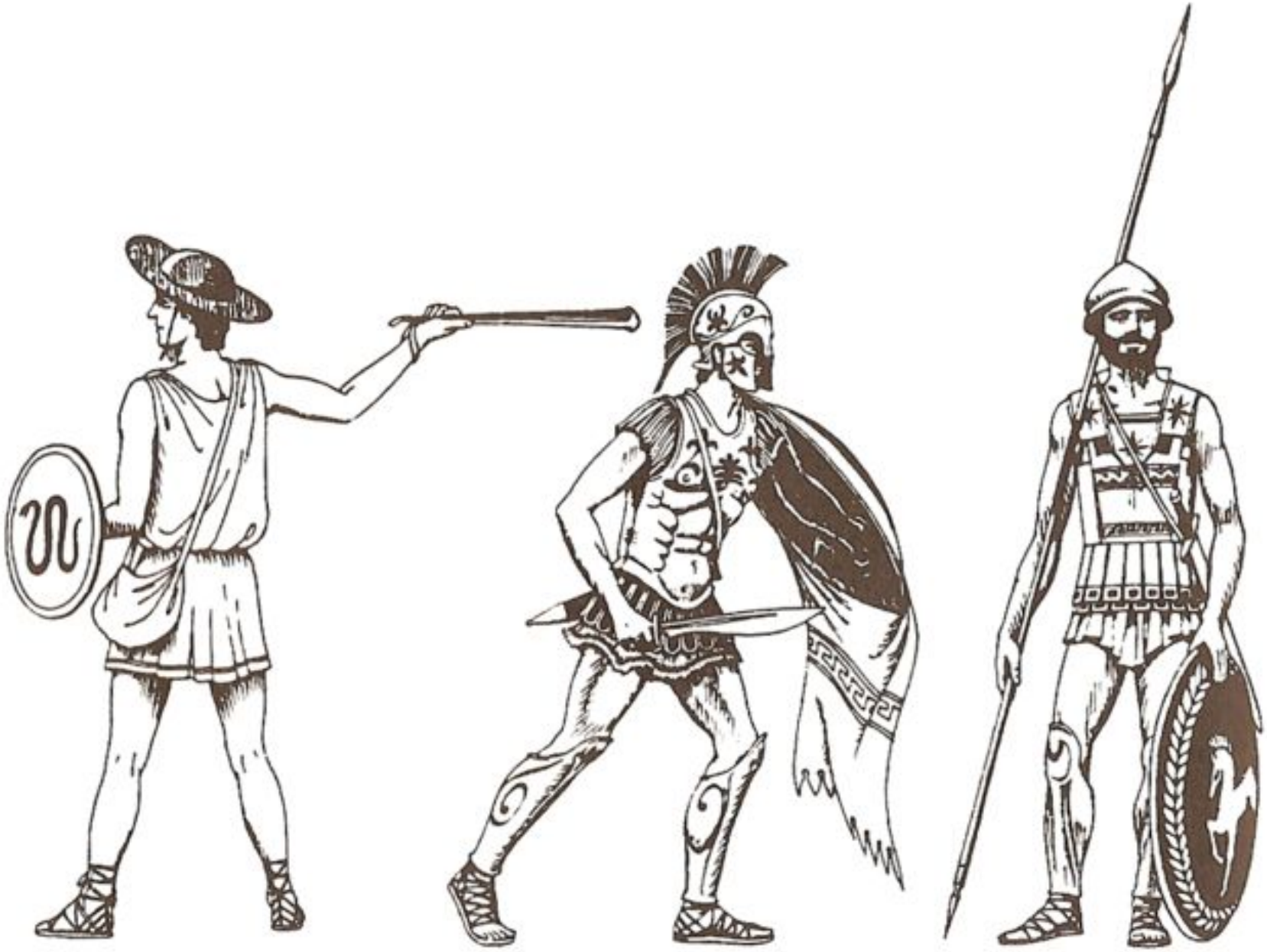

Соотнесите схему с картой.

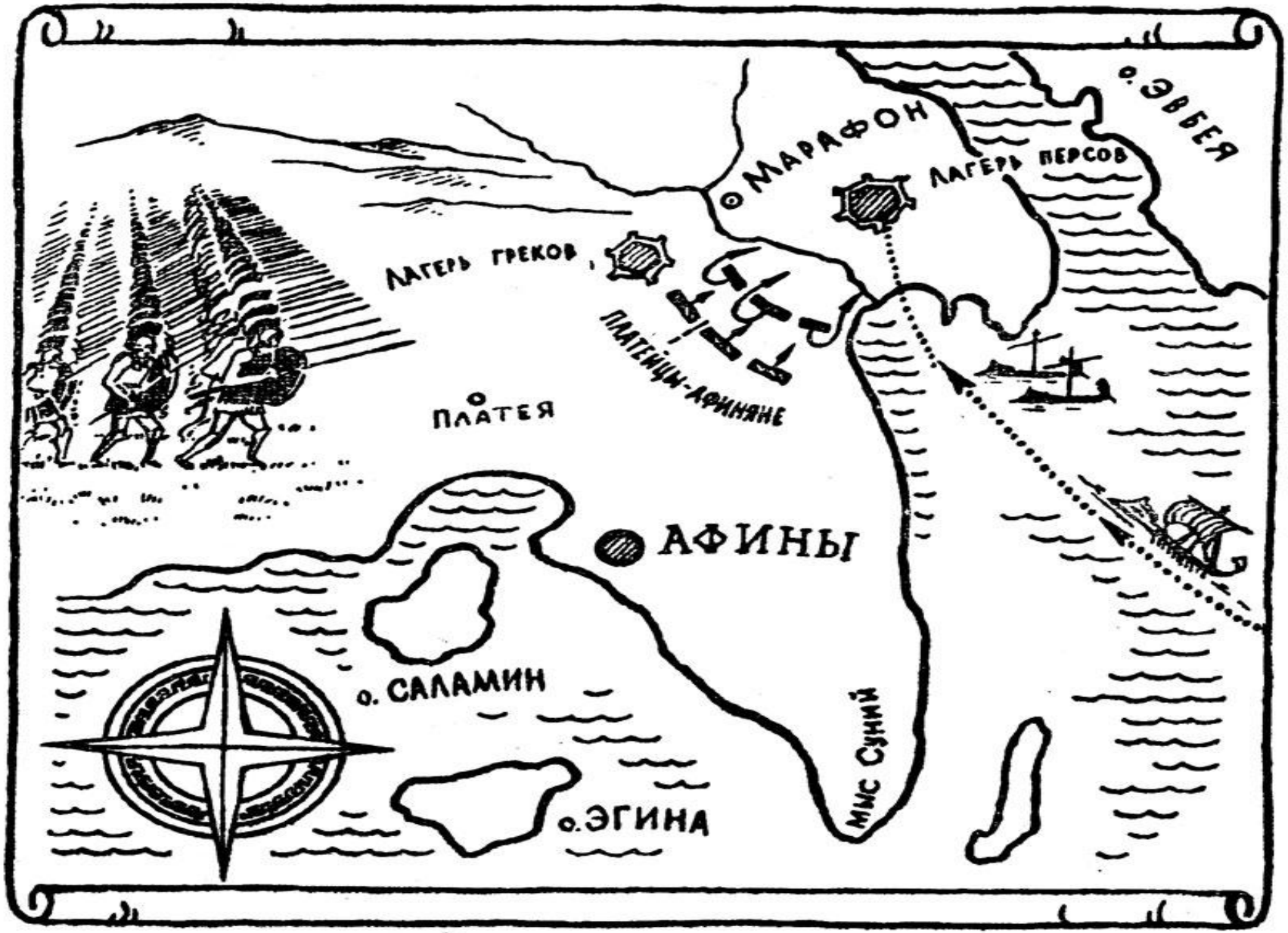

О ЧЕМ РАССКАЖУТ КАРТИНКИ?

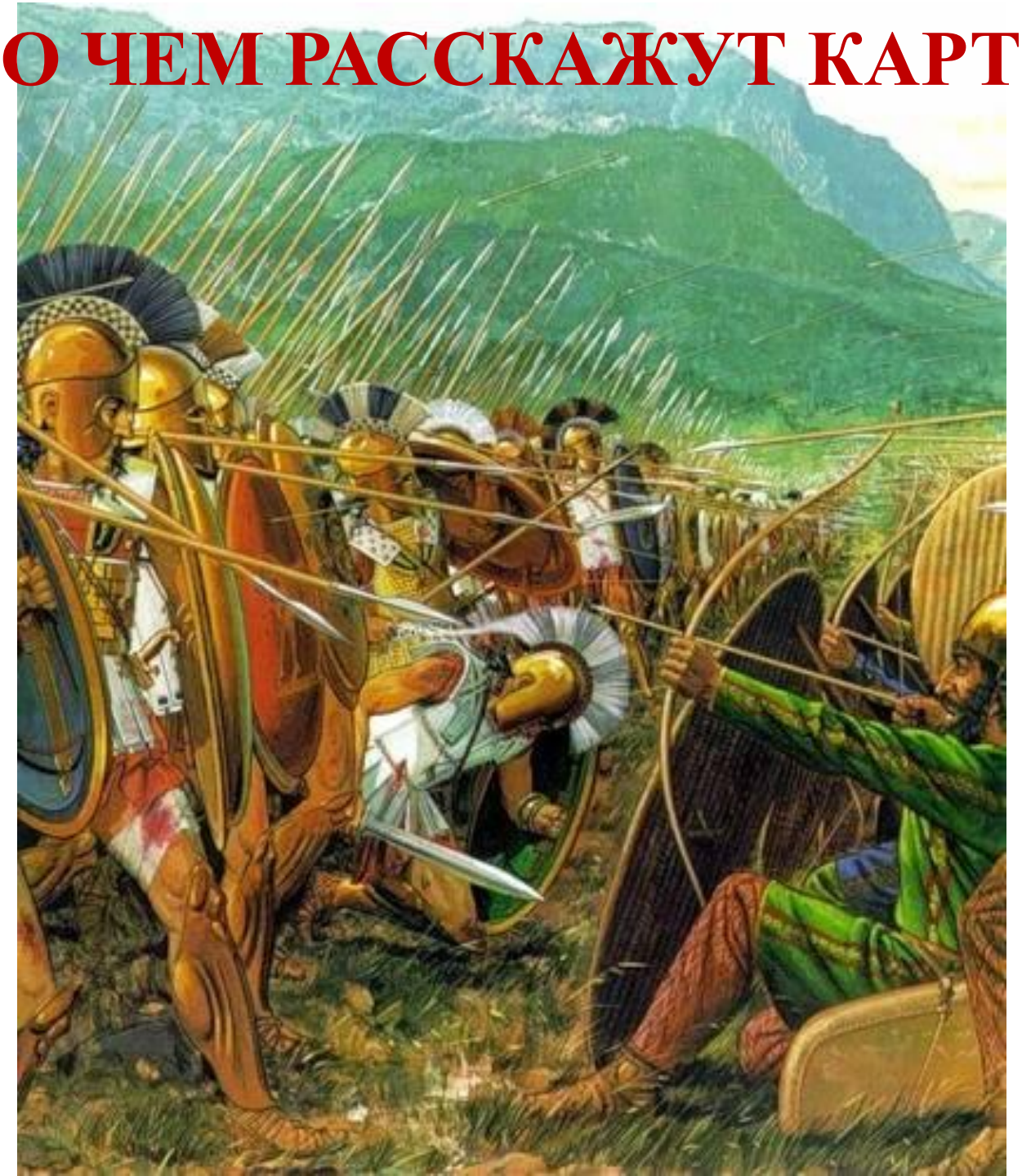

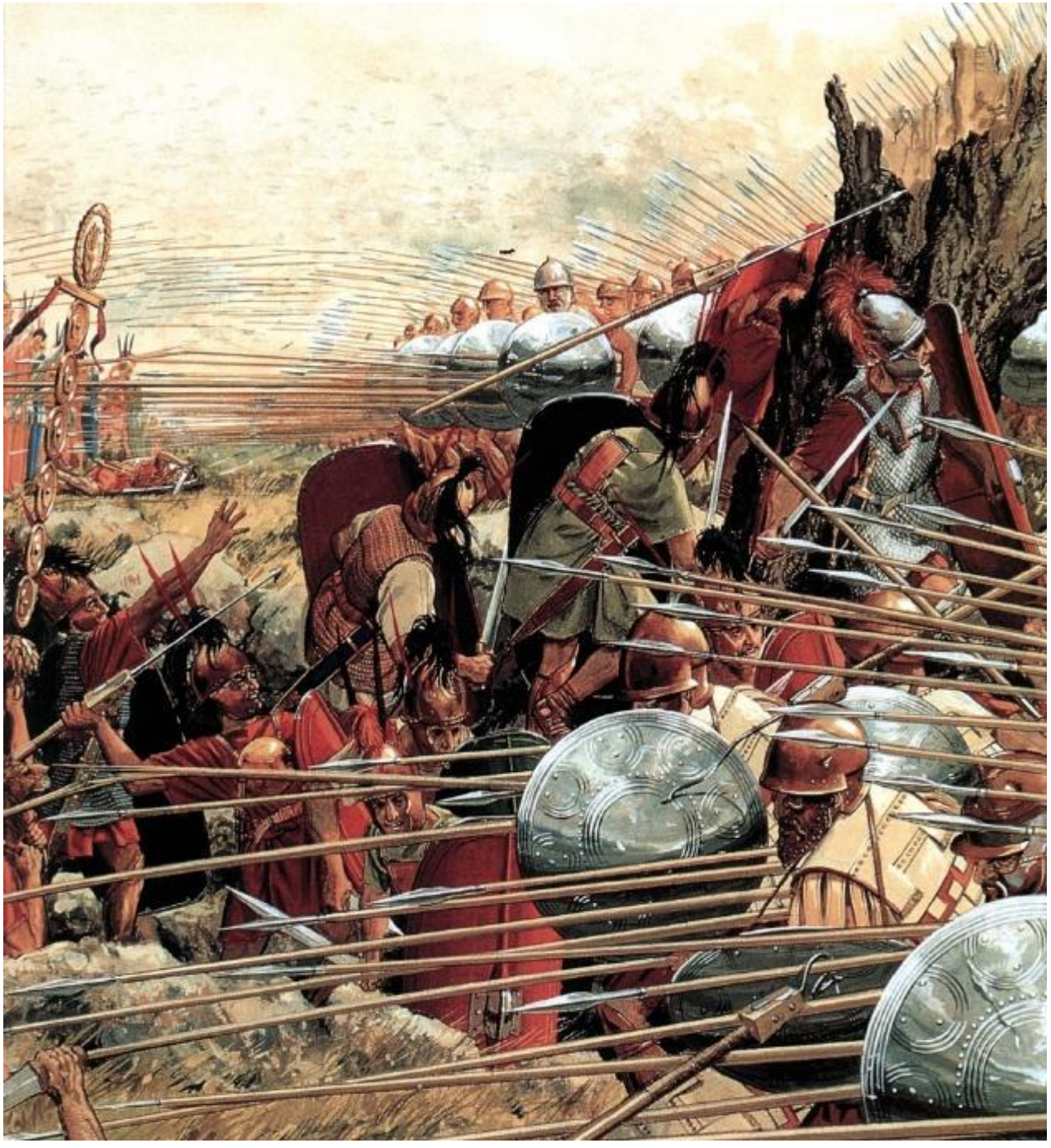

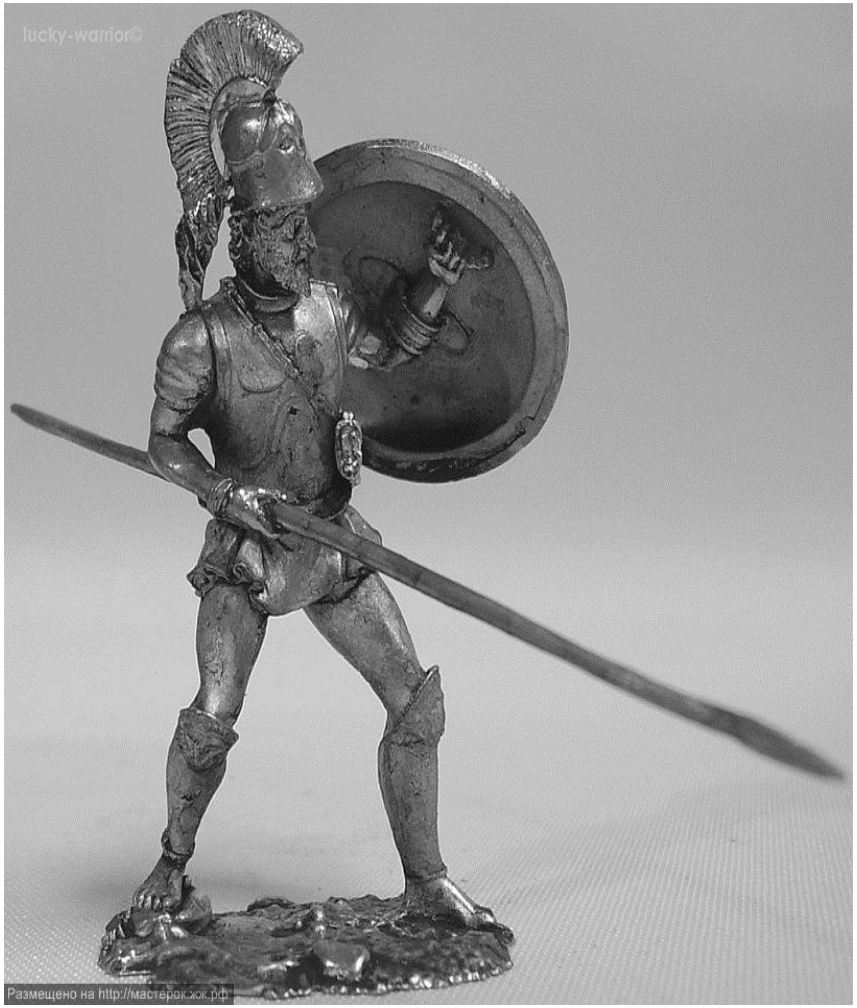

- **Персы имели 10 тысяч конницы и около 10 тысяч пеших лучников. У греков же было 11 тысяч воинов.**
- **Почему же греки победили?**

Почему греки хранят память о прошлом? Какое событие сегодня нам напоминает об этом прошлом?

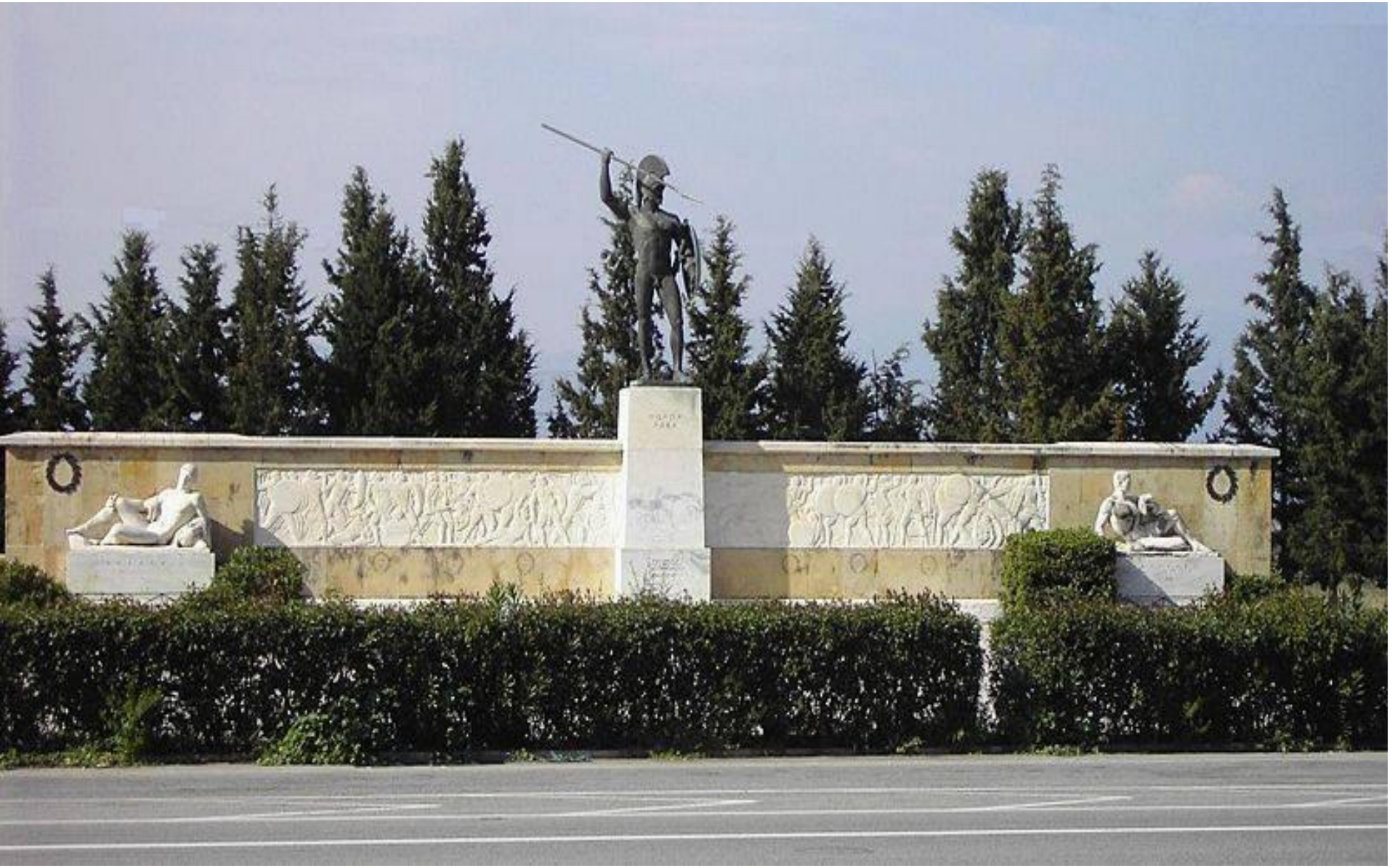

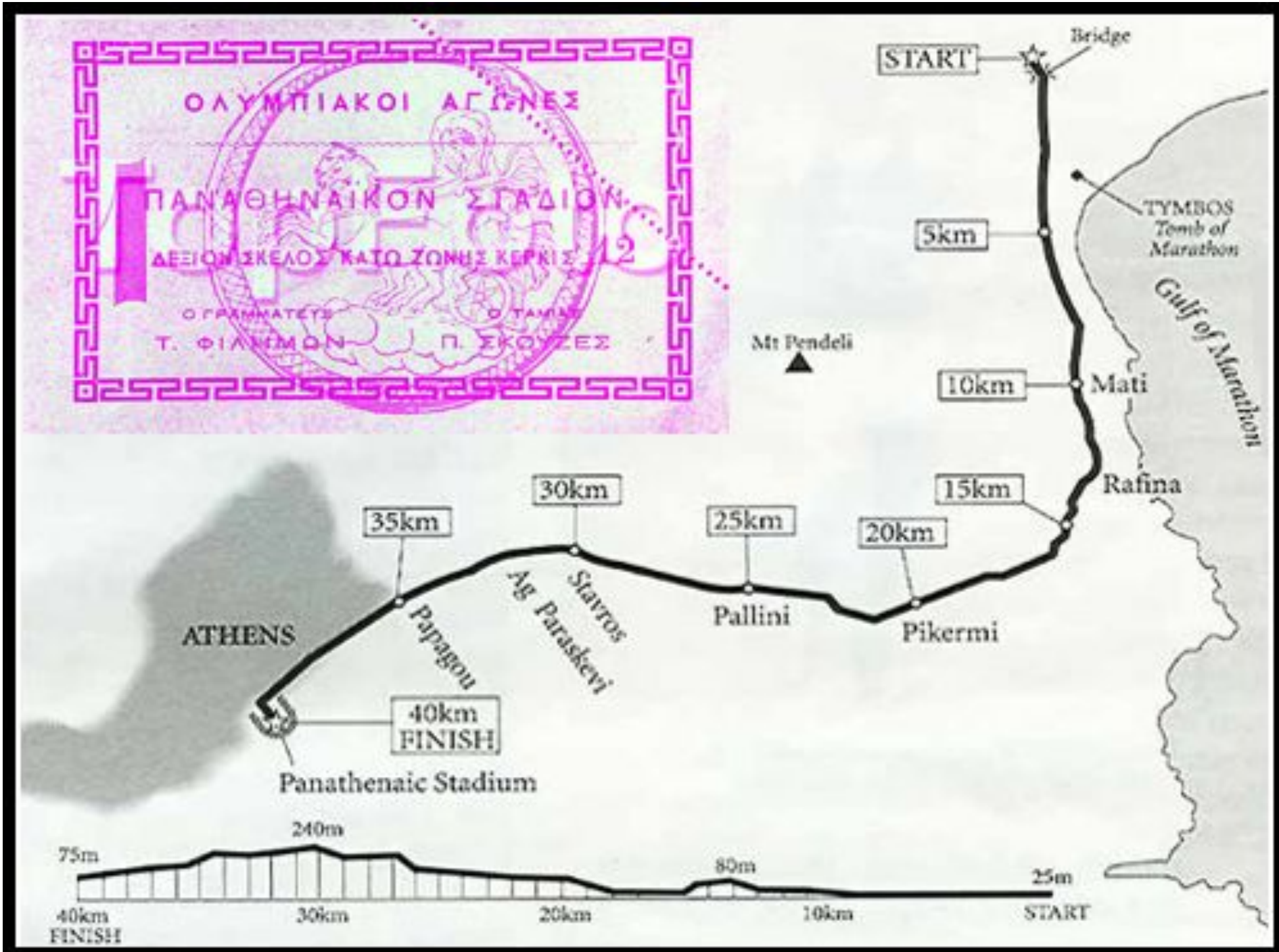
ΟΛΥΜΠΙΑΚΟΙ ΑΓΩΝΕΣ
ΠΑΝΑΘΗΝΑΙΚΟΝ ΣΤΑΔΙΟΝ
ΔΕΞΙΟΝ ΣΚΕΛΟΣ ΚΑΤΩ ΖΩΝΗΣ ΚΕΡΚΙΣ
Ο ΓΡΑΜΜΑΤΕΥΣ
Ο ΤΑΜΙΑΣ
Τ. ΦΙΛΗΜΩΝ
Π. ΣΚΟΥΖΕΣ
START
Bridge
TYMBOS
Tomb of Marathon
5km
Gulf of Marathon
Mt Pendeli
10km
Mati
Rafina
15km
20km
25km
30km
35km
Pallini
Pikermi
Stavros
Ag Paraskevi
Papagou
ATHENS
40km
FINISH
Panathenaic Stadium
240m
75m
80m
25m
40km
FINISH
30km
20km
10km
START

Марафонский бег- 42 км 195 м. 1896 г.

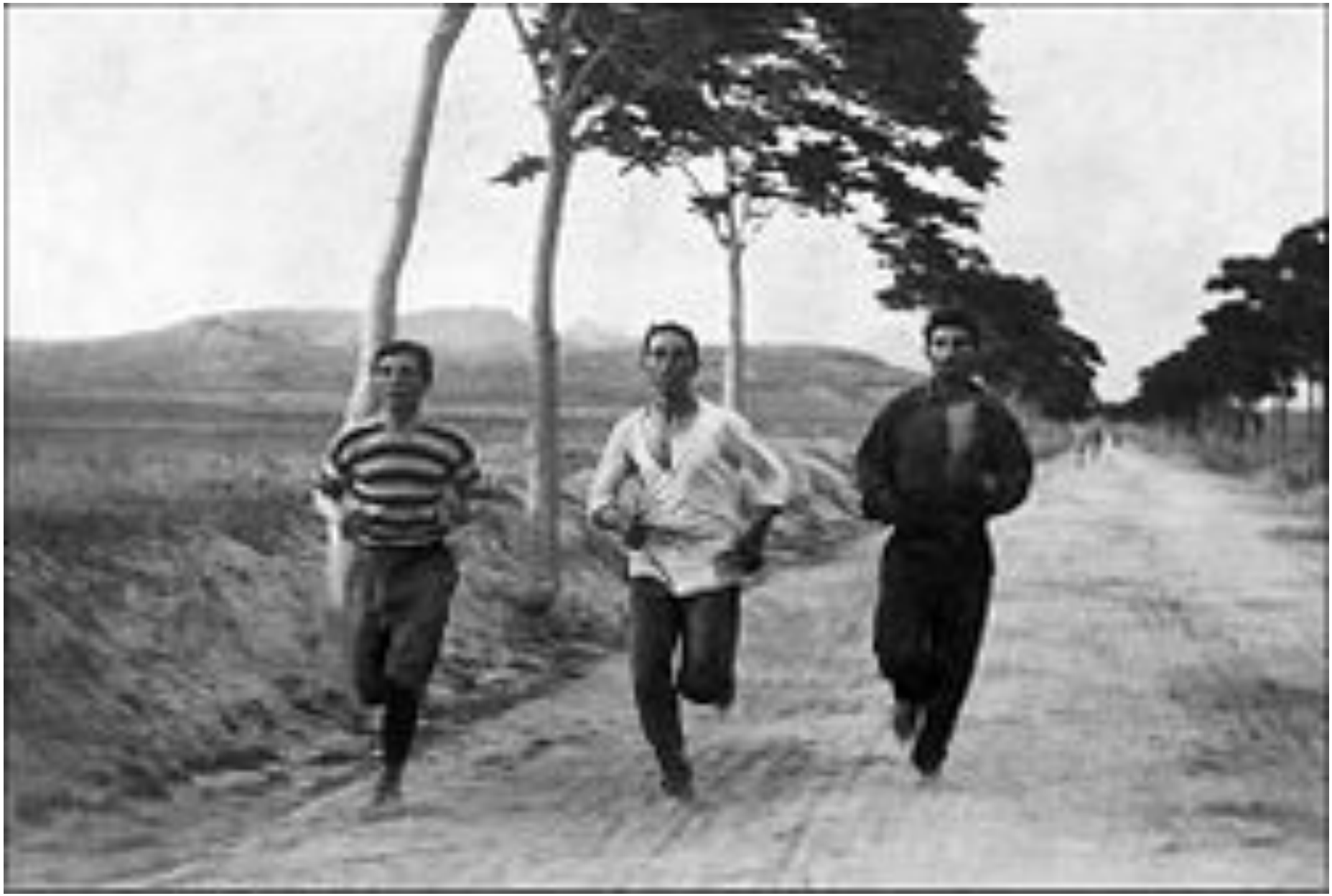

Нашествие персидских войск.

Сравните по карте вторжение Дария и Ксеркса. Покажите направления походов.

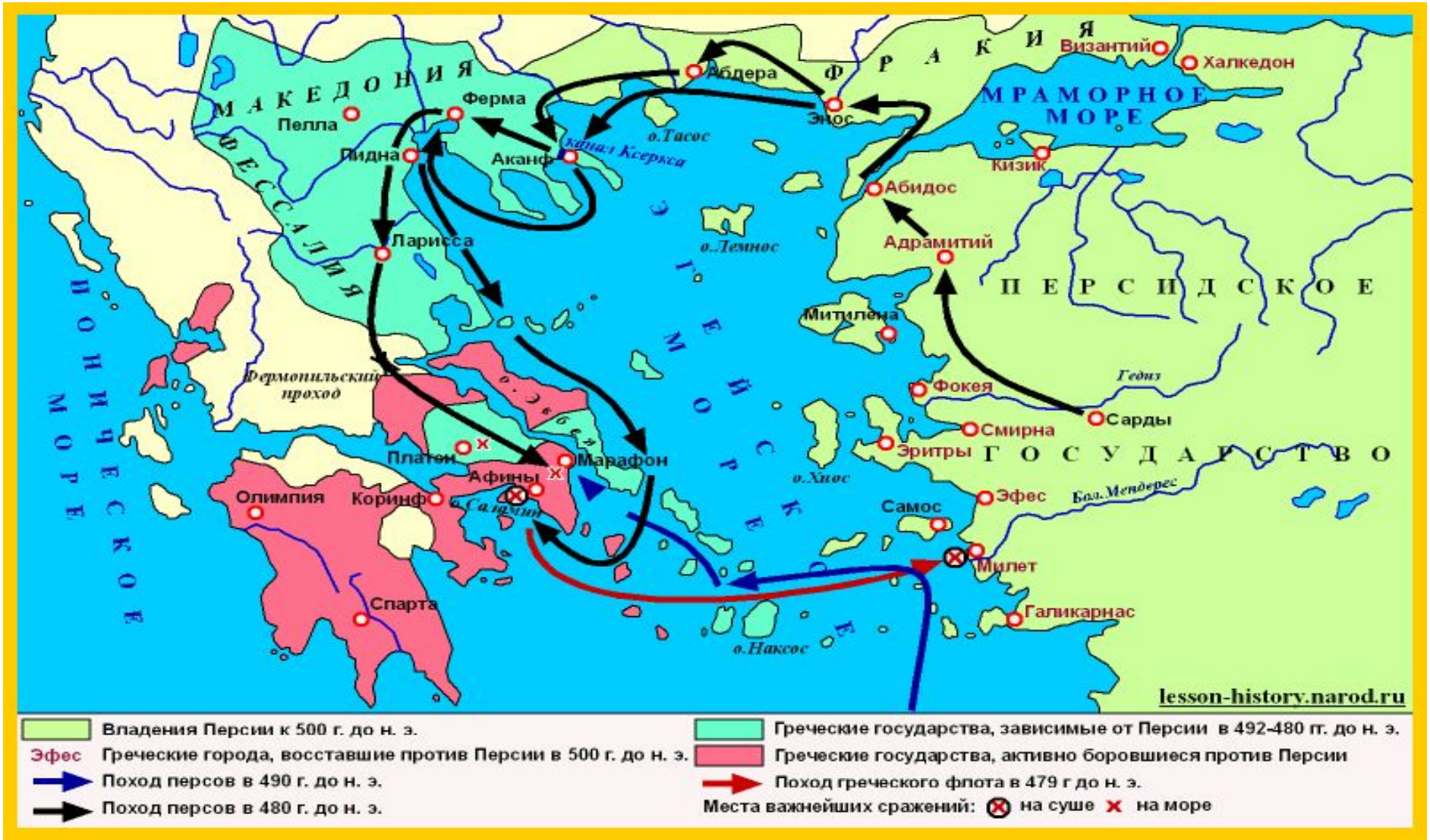

- **Оцените настроения греков перед новым вторжением.**
- **Подтвердите свои выводы словами из текста.**
- **Назовите самые крупные сражения этого периода.**
- **Укажите причины побед греков.**

Проверь себя! Как назывались эти корабли?

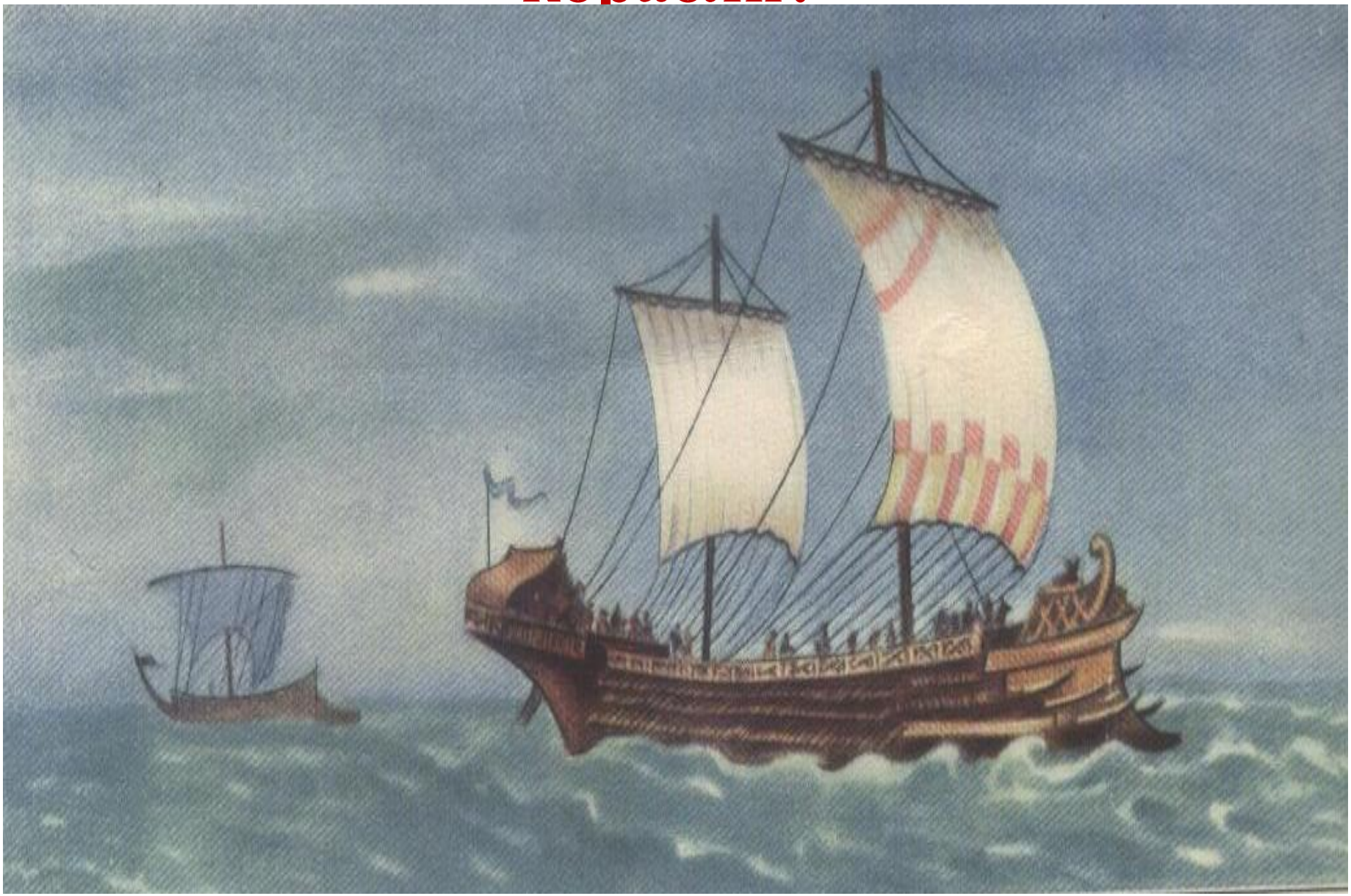

Проверь себя! Где и когда проходило это сражение ?

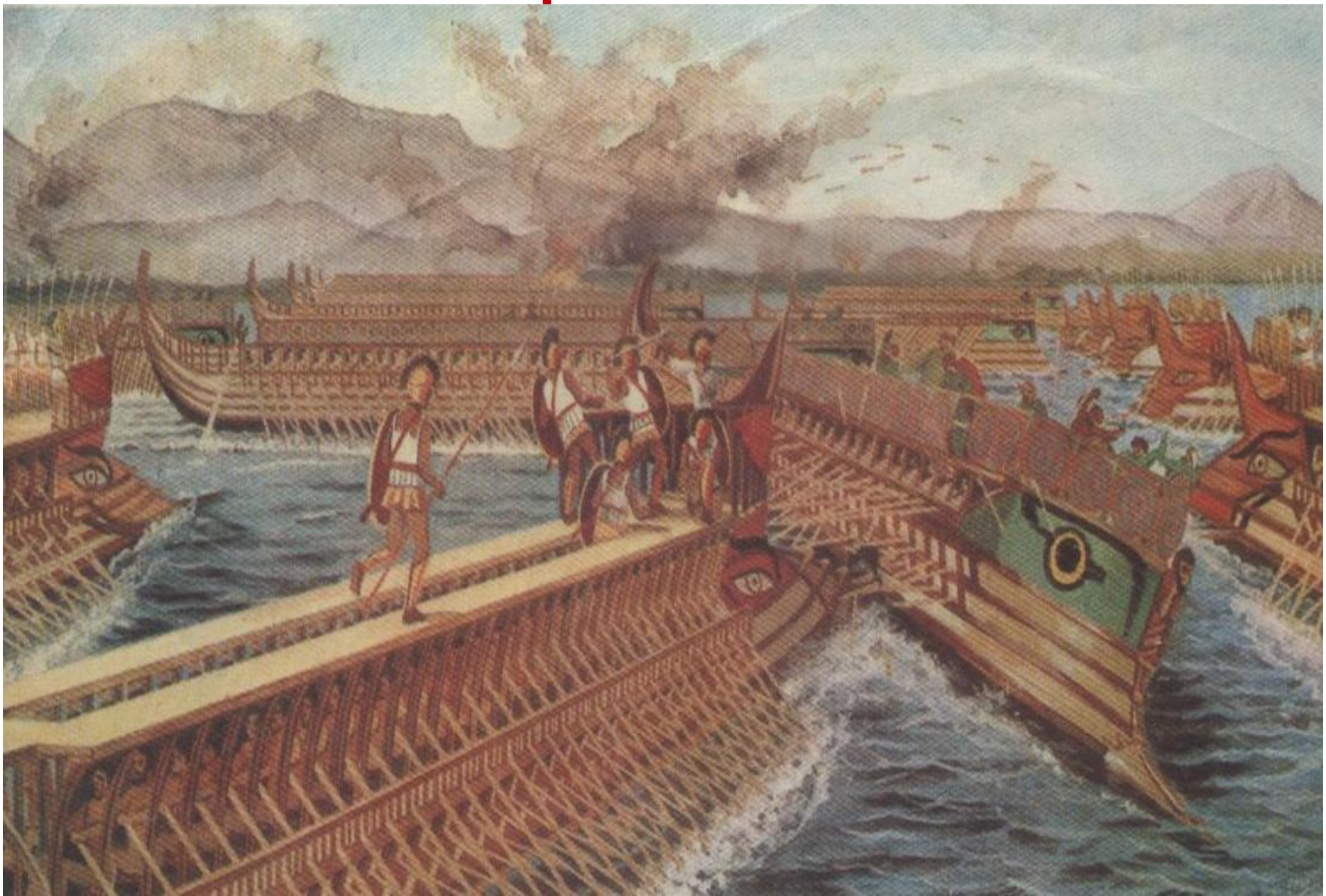

Проверь себя! Какому царю, герою войн посвящен этот памятник?

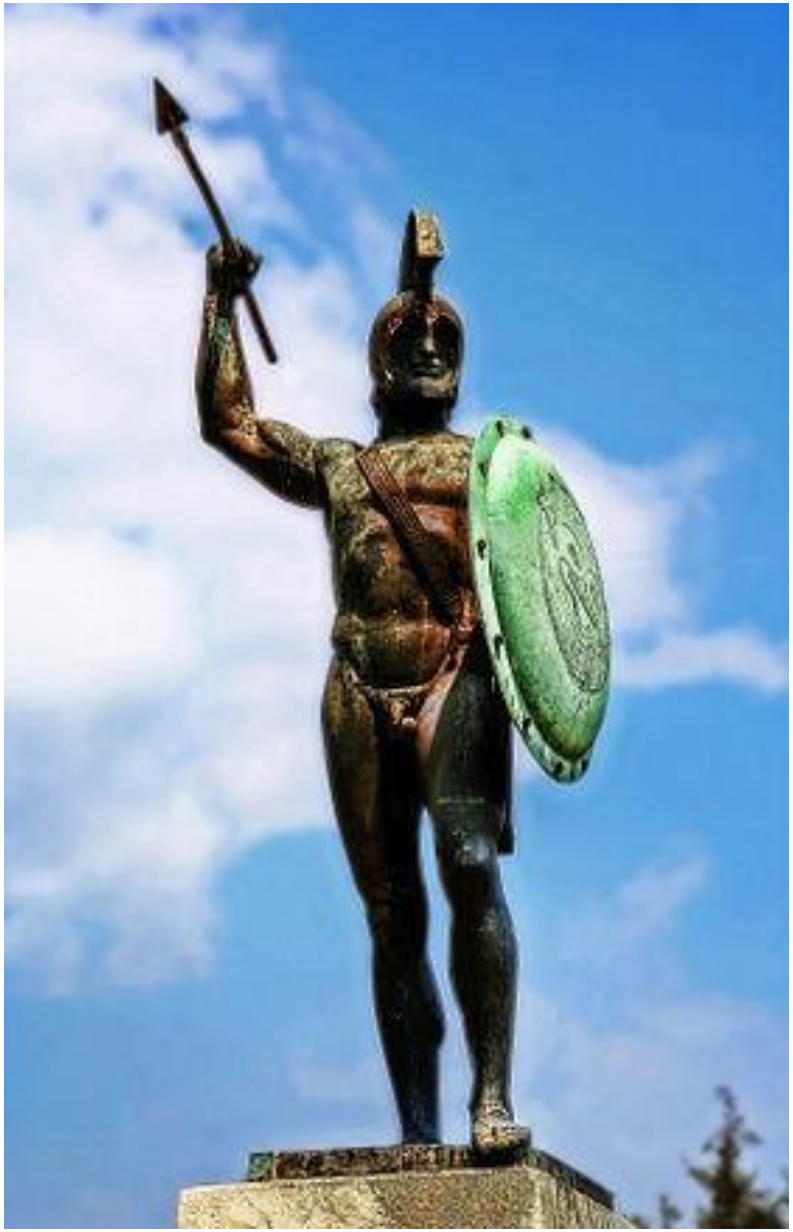

- 480 г. до н.э.
- 490 г. до н.э.
- Отметьте даты на ленте времени и посчитайте, сколько лет прошло от Марафонской битвы.

Порт Пирей. Определите значение порта для города.

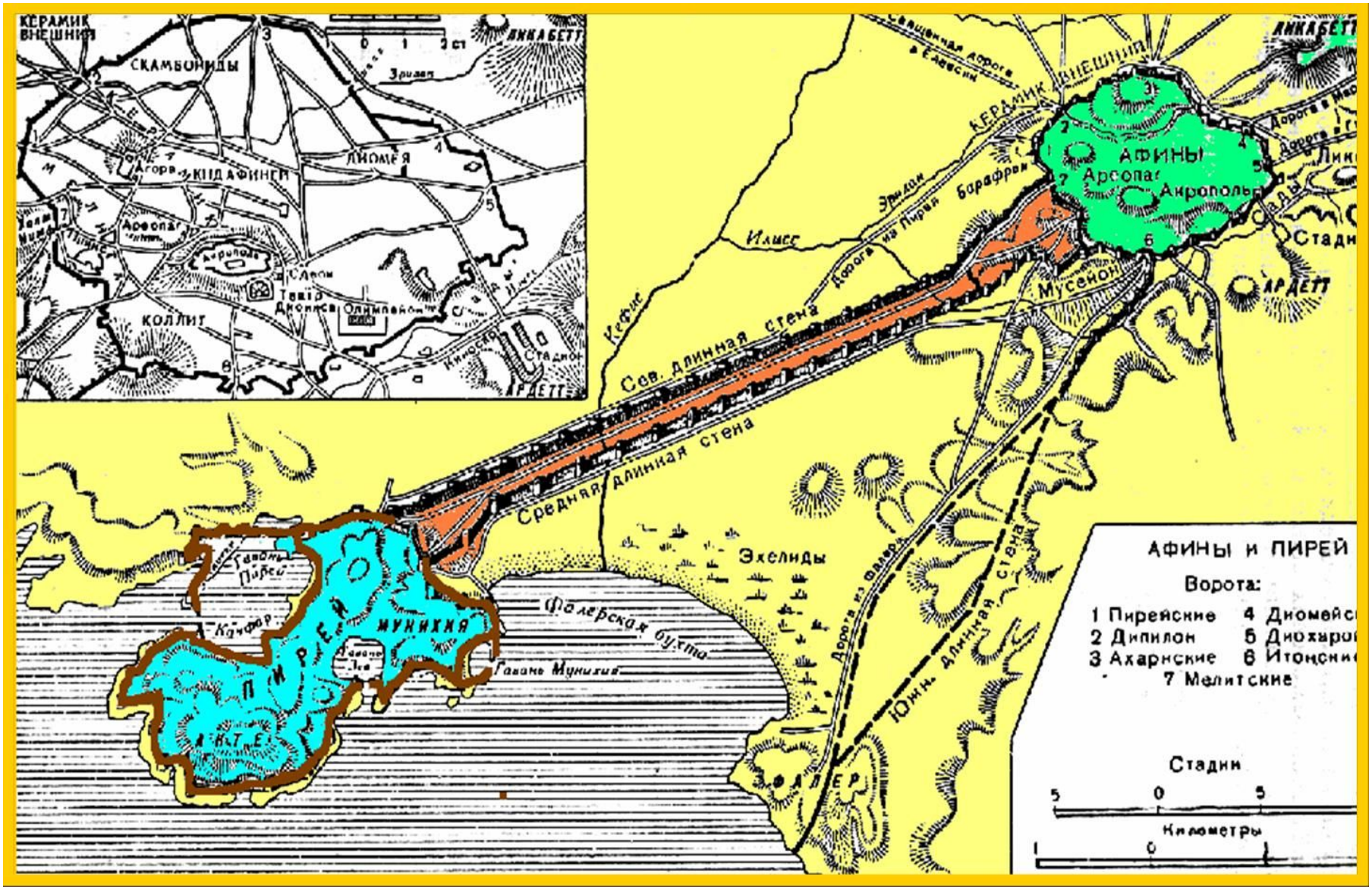

Объясните схему.

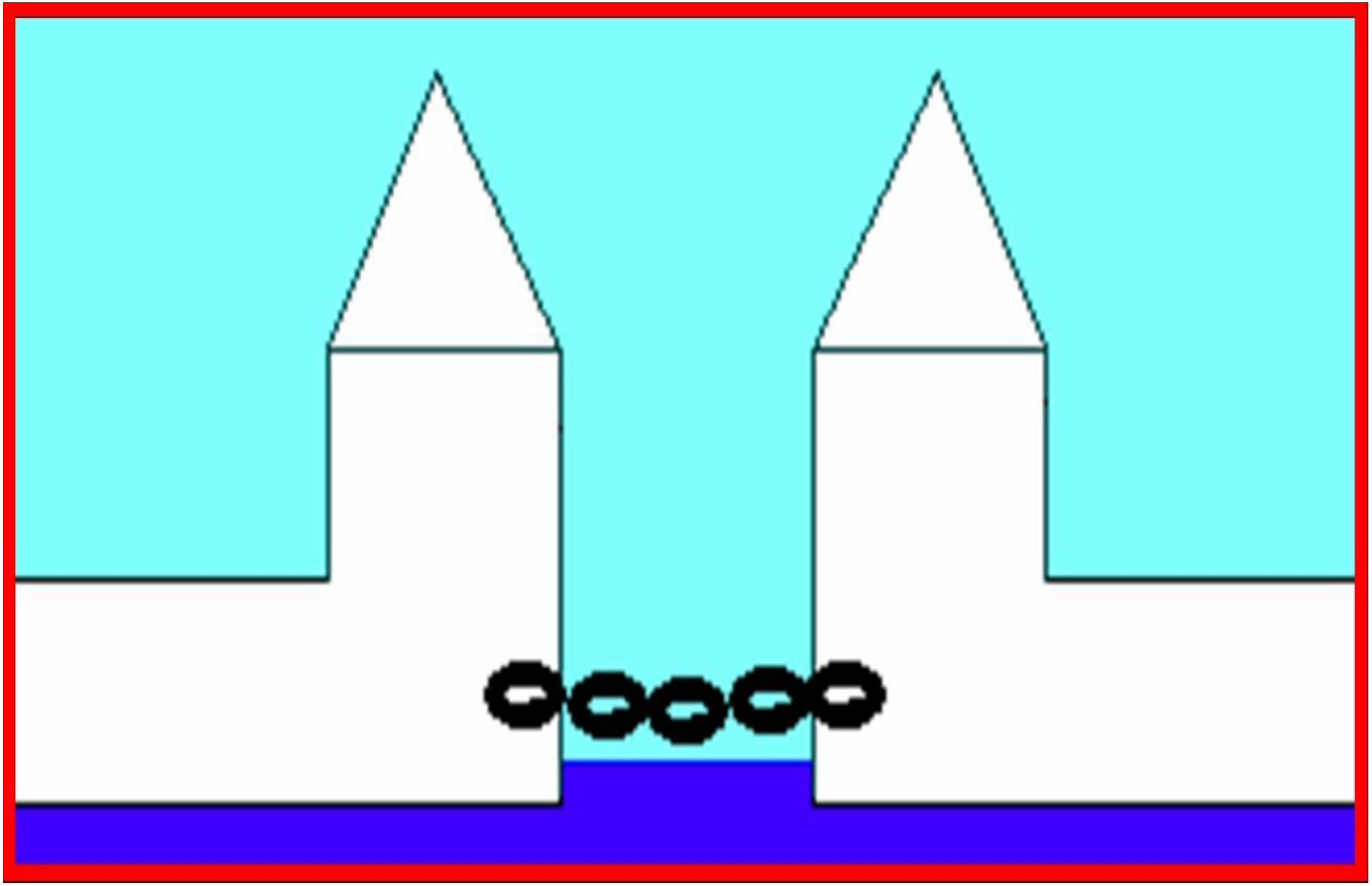

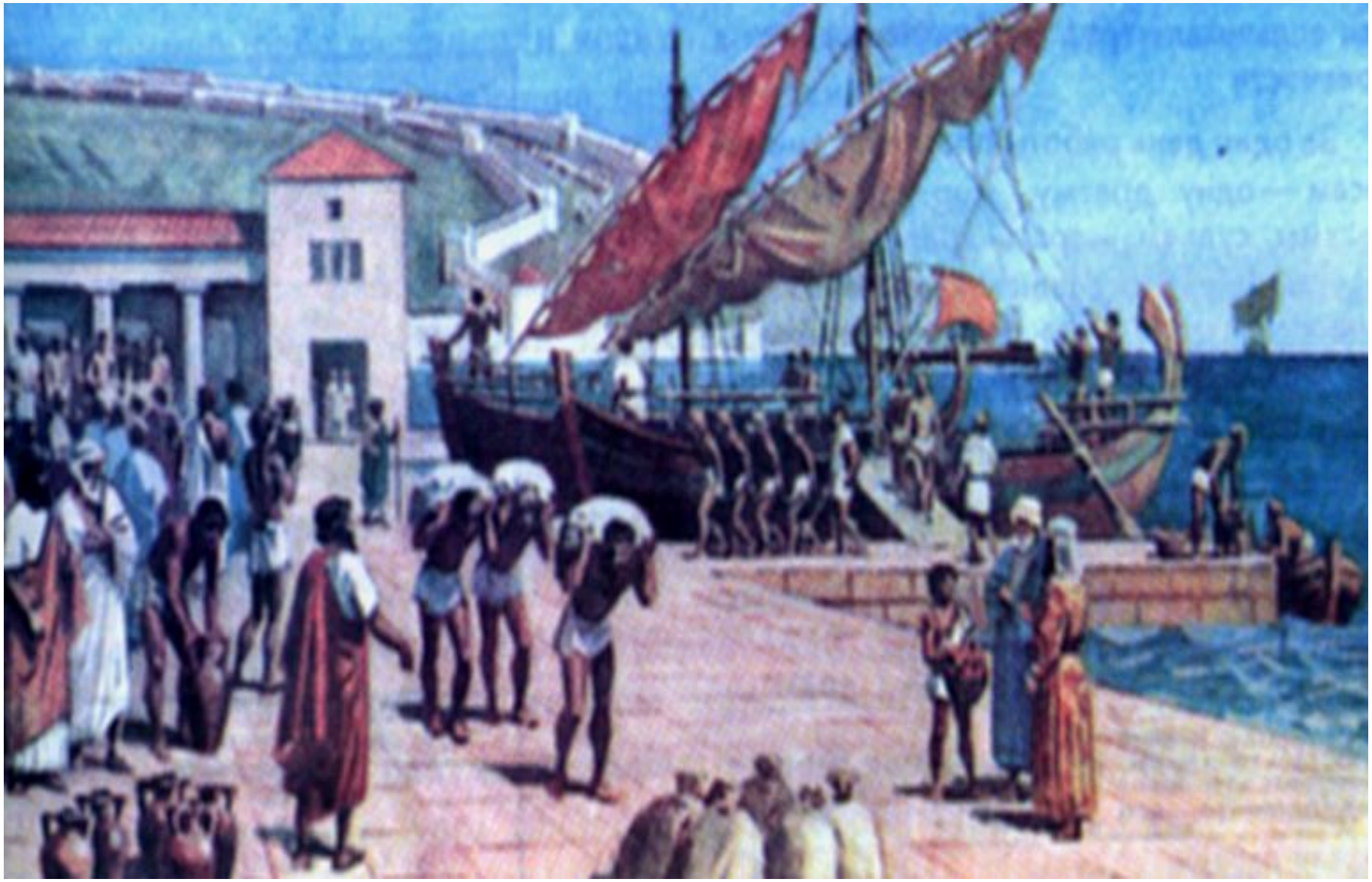

Что ввозили в Грецию и вывозили из Греции? Выпишите новые термины.

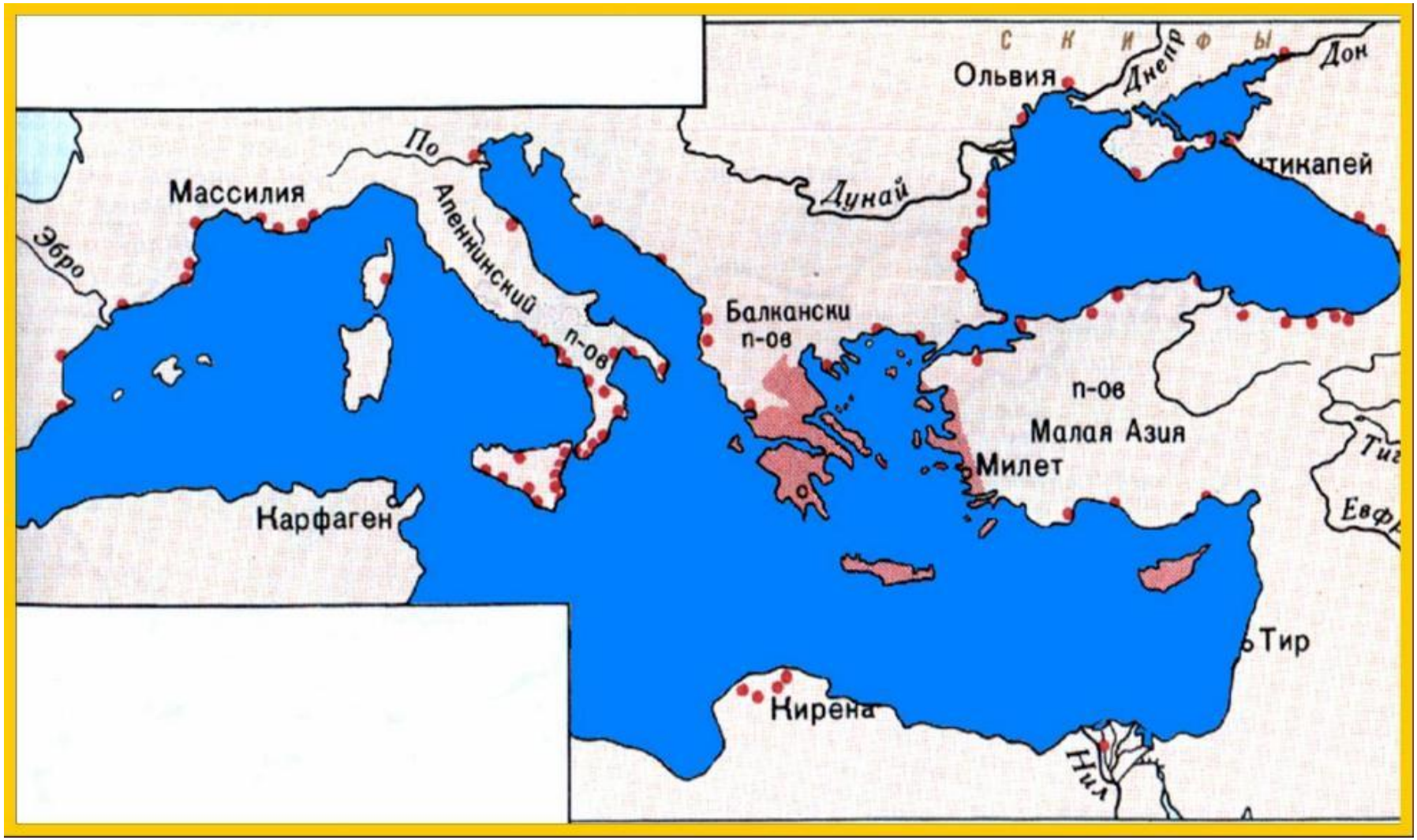

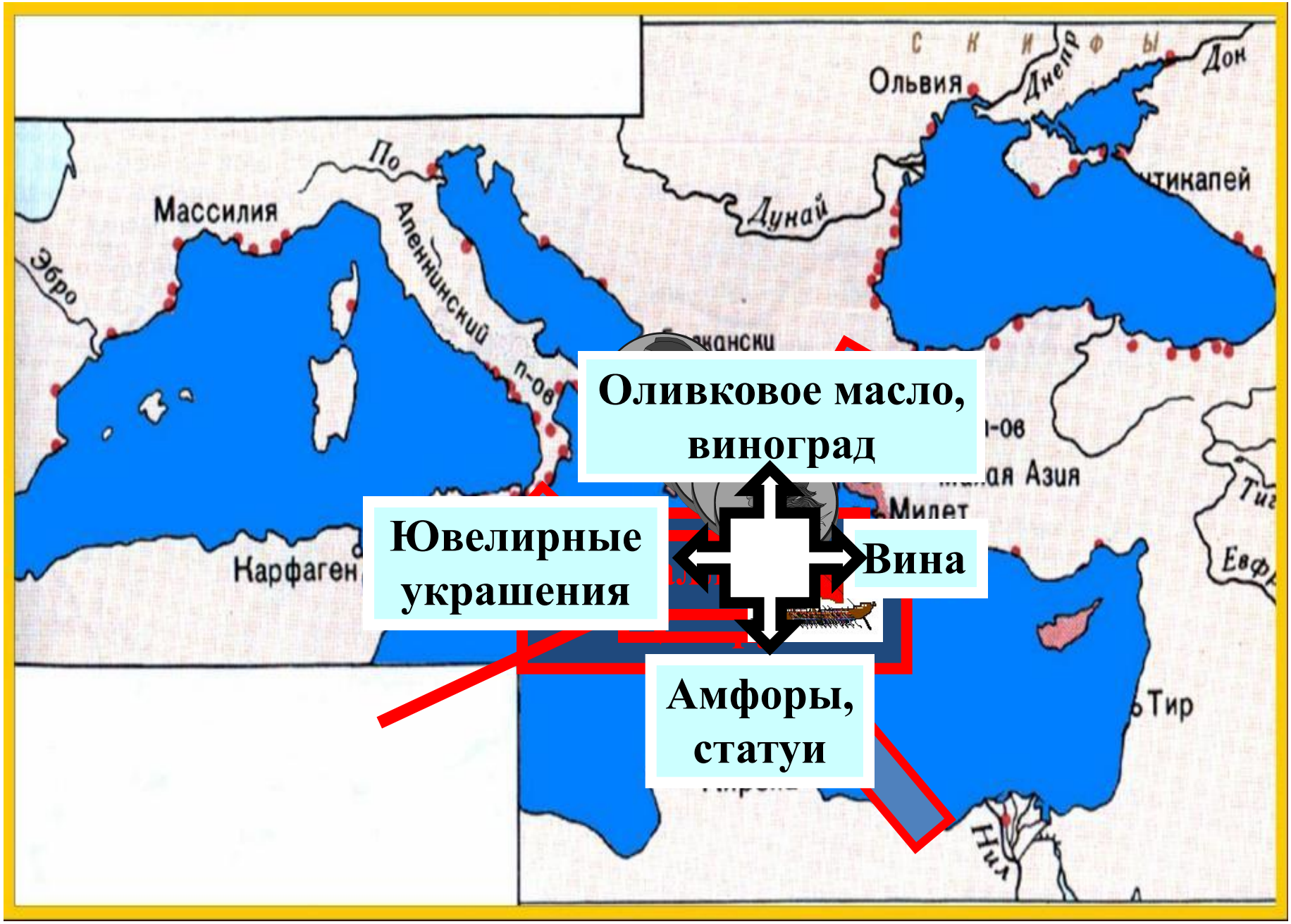
Ольвия
Дон
Днепр
Дунай
По
Массилия
Апеннинский п-ов
Эбро
Карфаген
Милет
Тир
Нил
Оливковое масло, виноград
Ювелирные украшения
Вина
Амфоры, статуи

Перечислите некоторые из работ, выполнявшихся рабами…

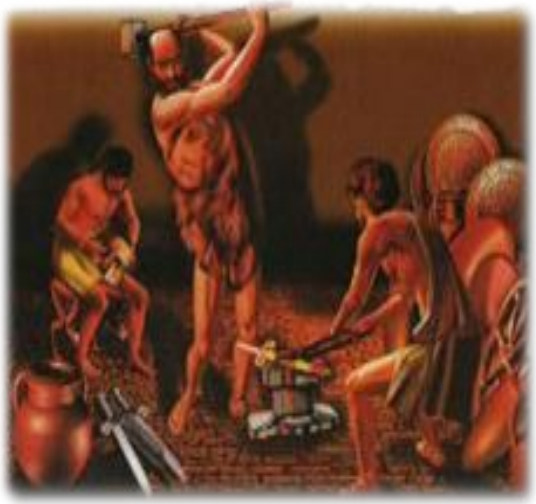

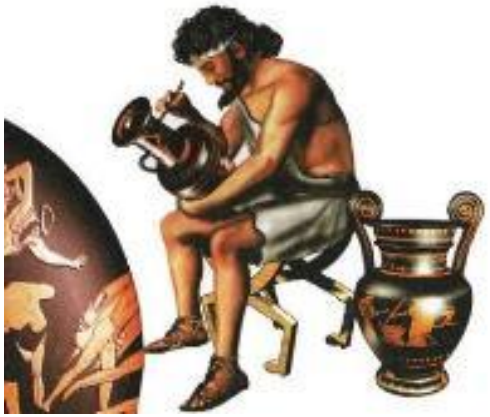

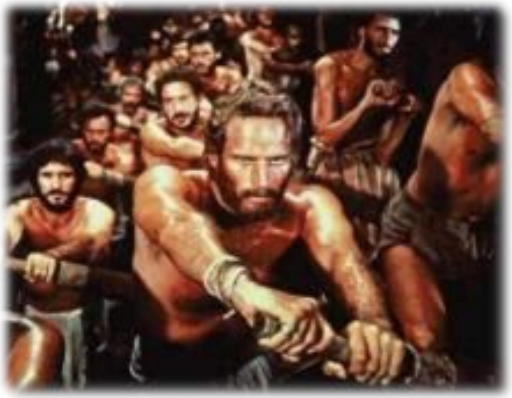

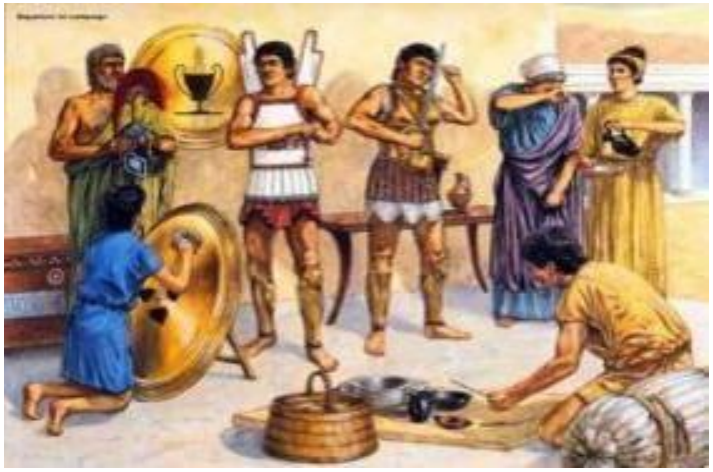

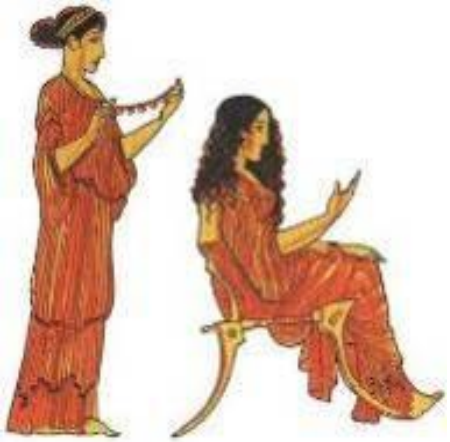

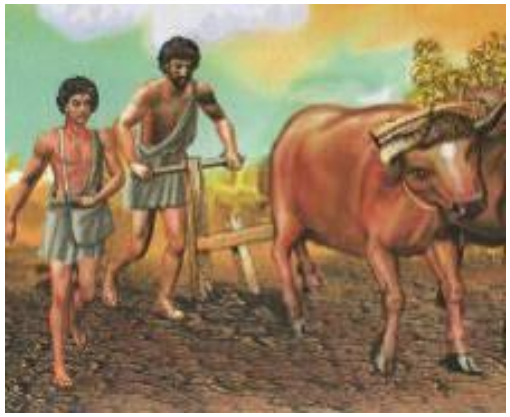

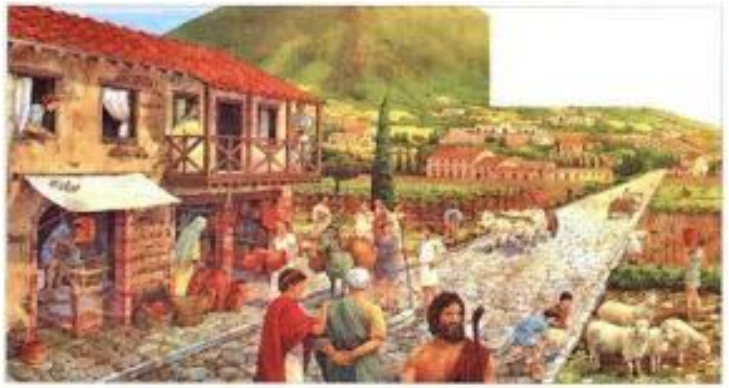

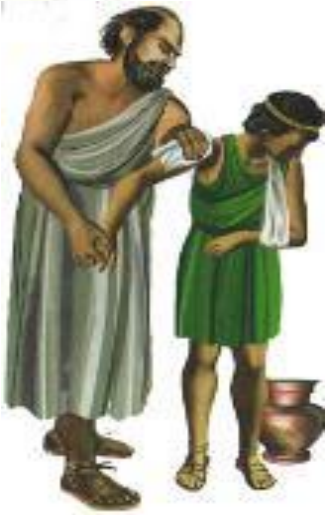

Сделайте выводы по тексту.

- Как оплачивали труд свободных афинян в древности-
  - За один день работы платили: каменотесам — одну драхму, морякам — треть драхмы, судьям—треть драхмы.
  - Известно, что афинская семья из 3— 4 человек тратила на питание не менее половины драхмы в день.
- Цены на рабов и скот в Афинах 5-го века до н. э.
- Погонщик ослов—140 драхм. Прислужник за столом — 215 драхм. Золотых дел мастер — 360 драхм. Бык—50 драхм. Свинья—3 драхмы

???

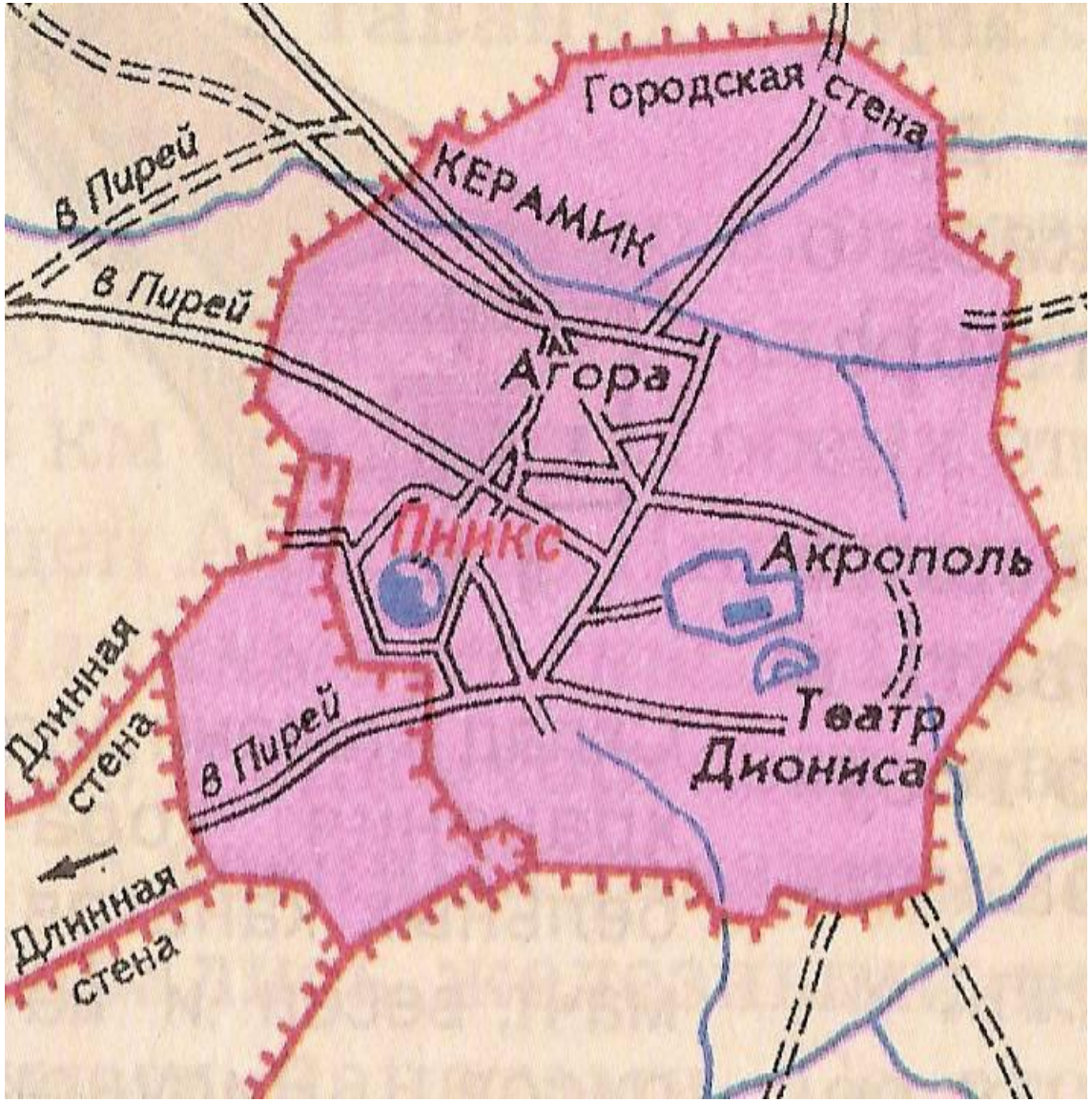

- План какого города изображён на рисунке?
- По каким признакам это можно определить?
- Узнайте, что означают надписи?

Район Керамик

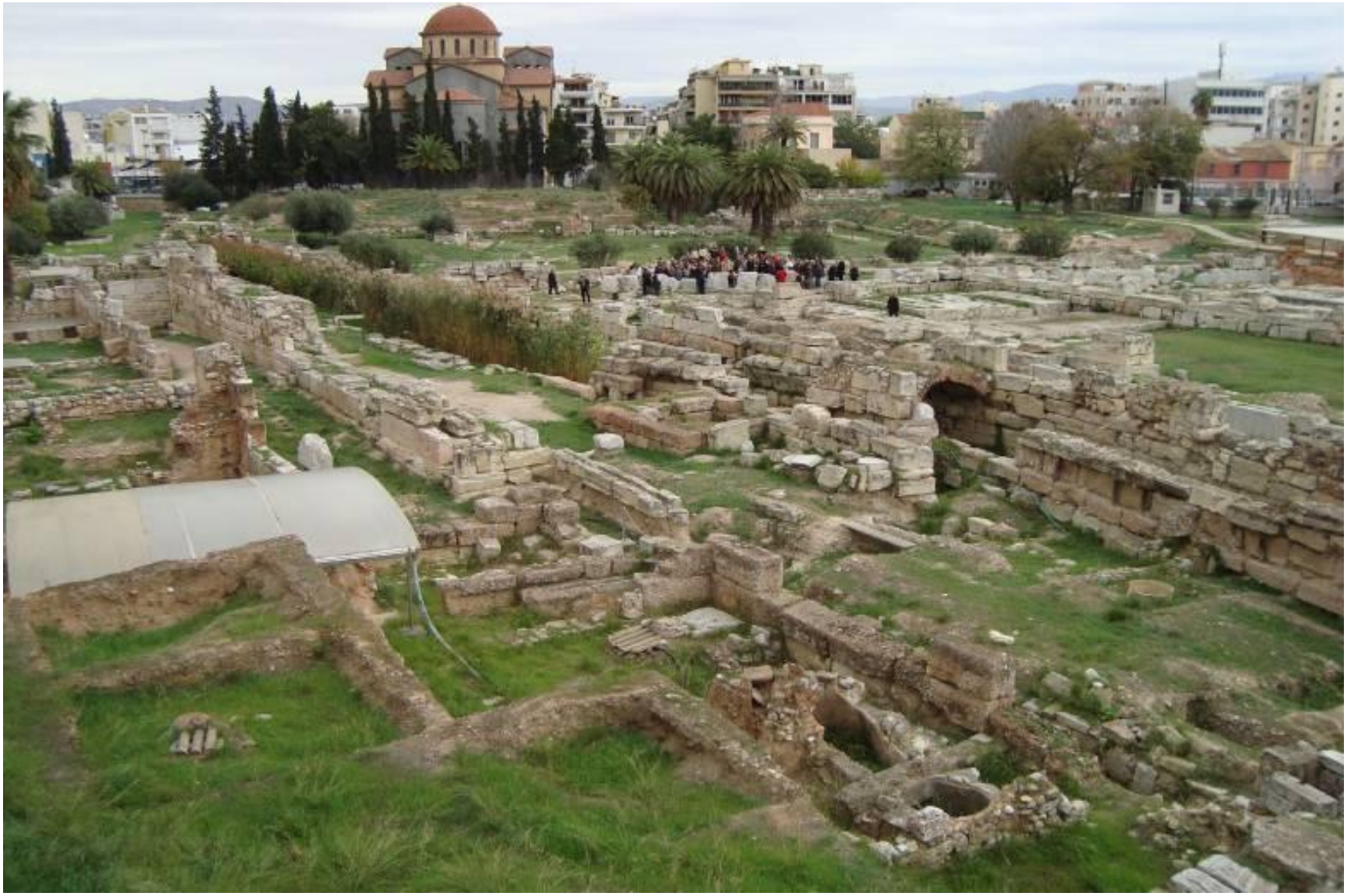

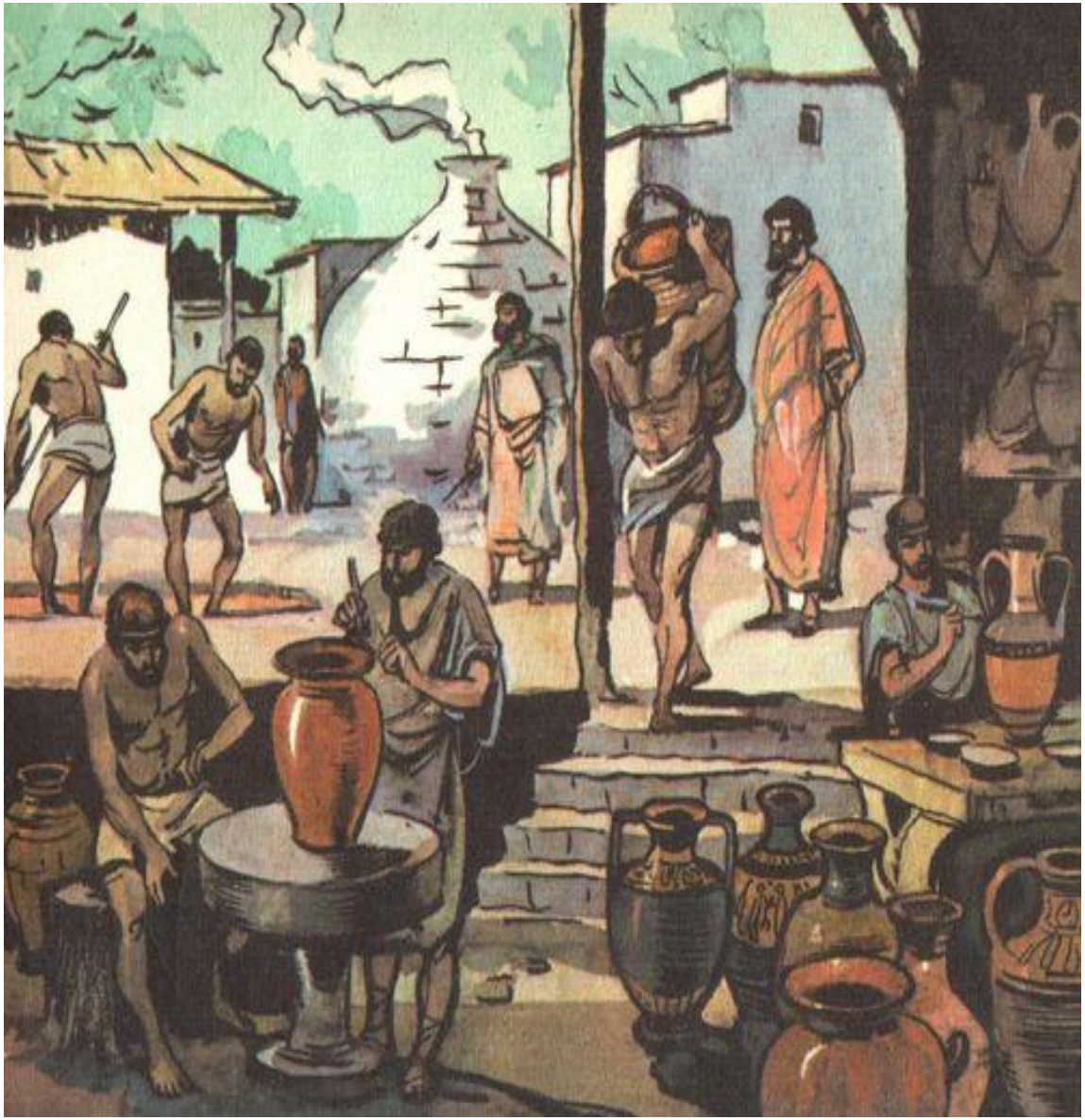

Определите, кто здесь работает? Как они работают? Совпадает ли ваш вывод с выводом в учебнике?

Найдите разницу. Краснофигурные вазы

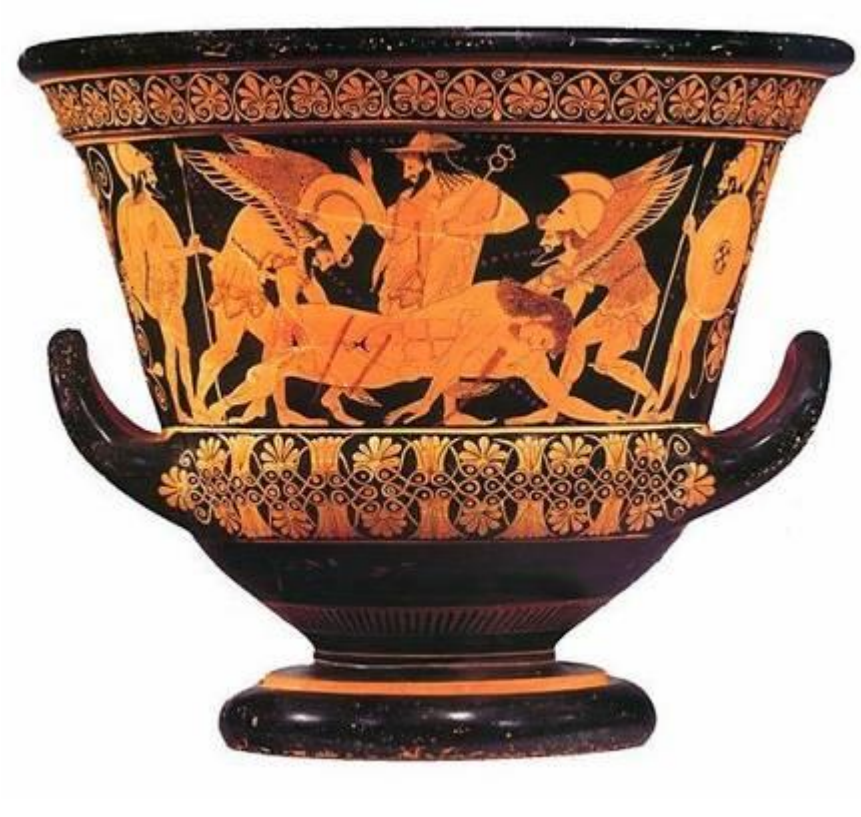

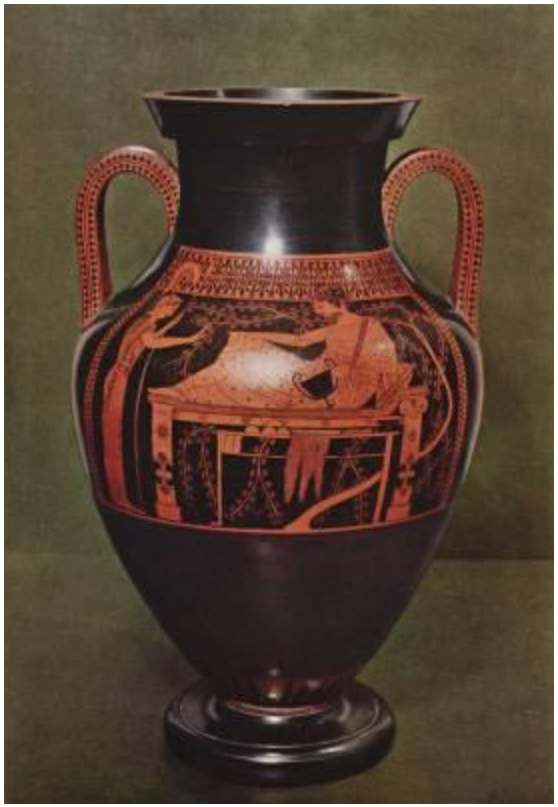

Чернофигурные вазы

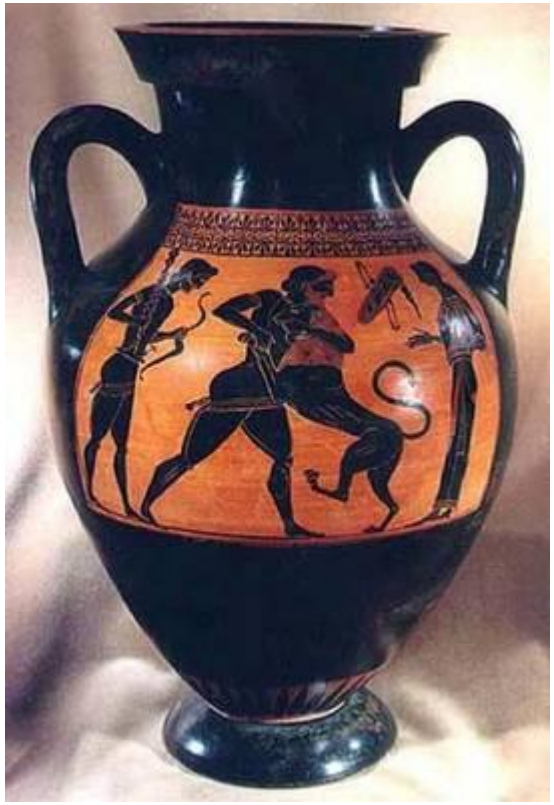

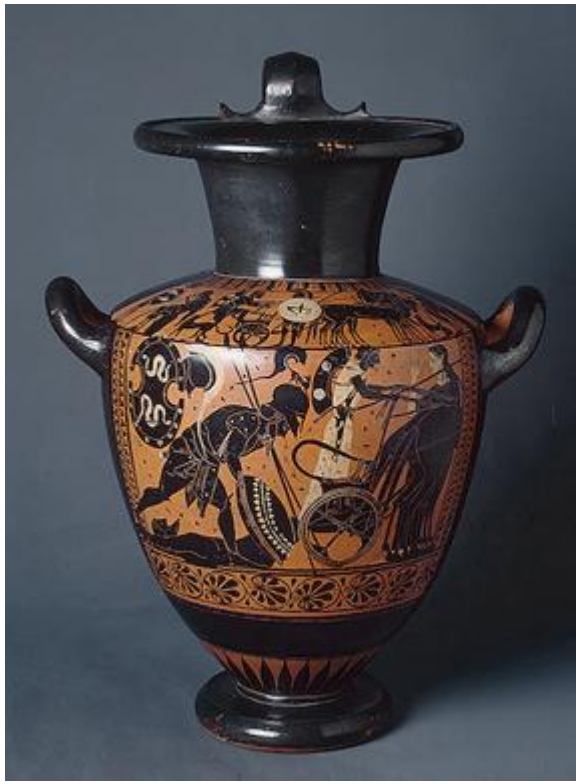

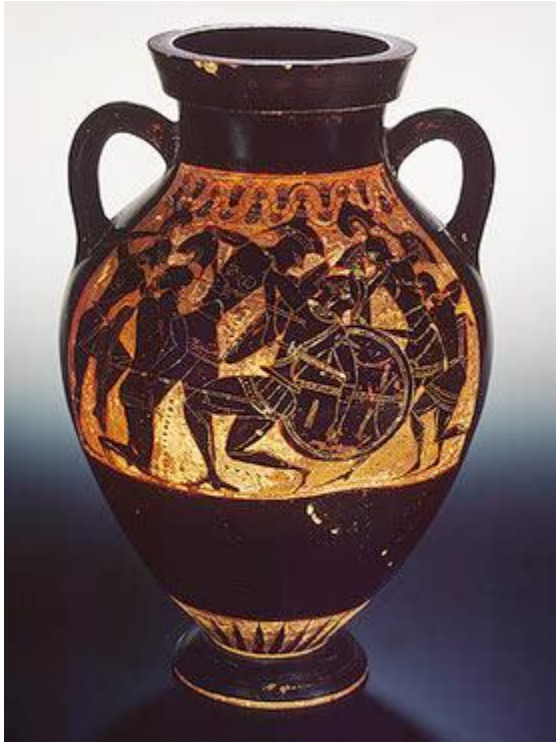

Район Агора

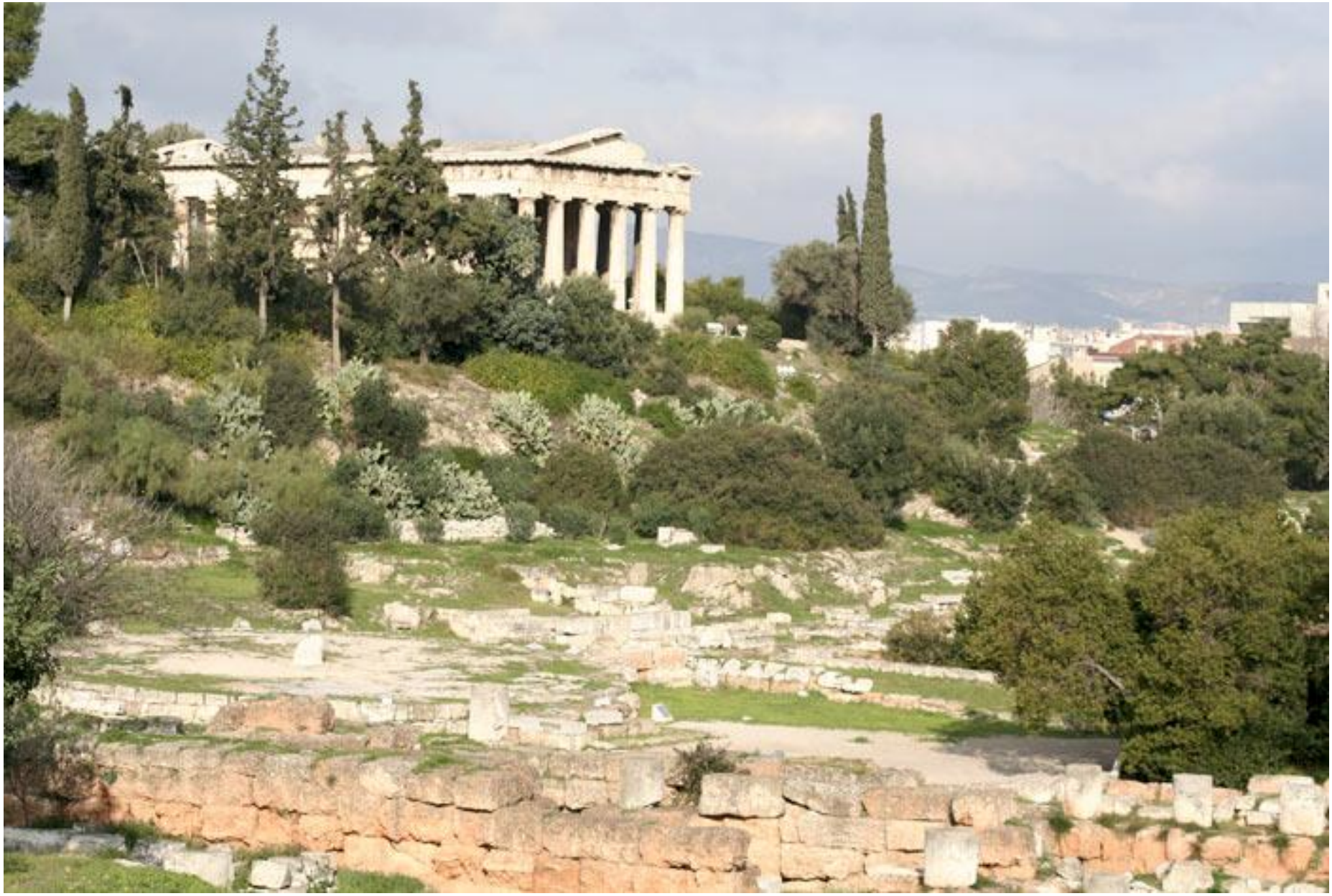

Что могло здесь быть?

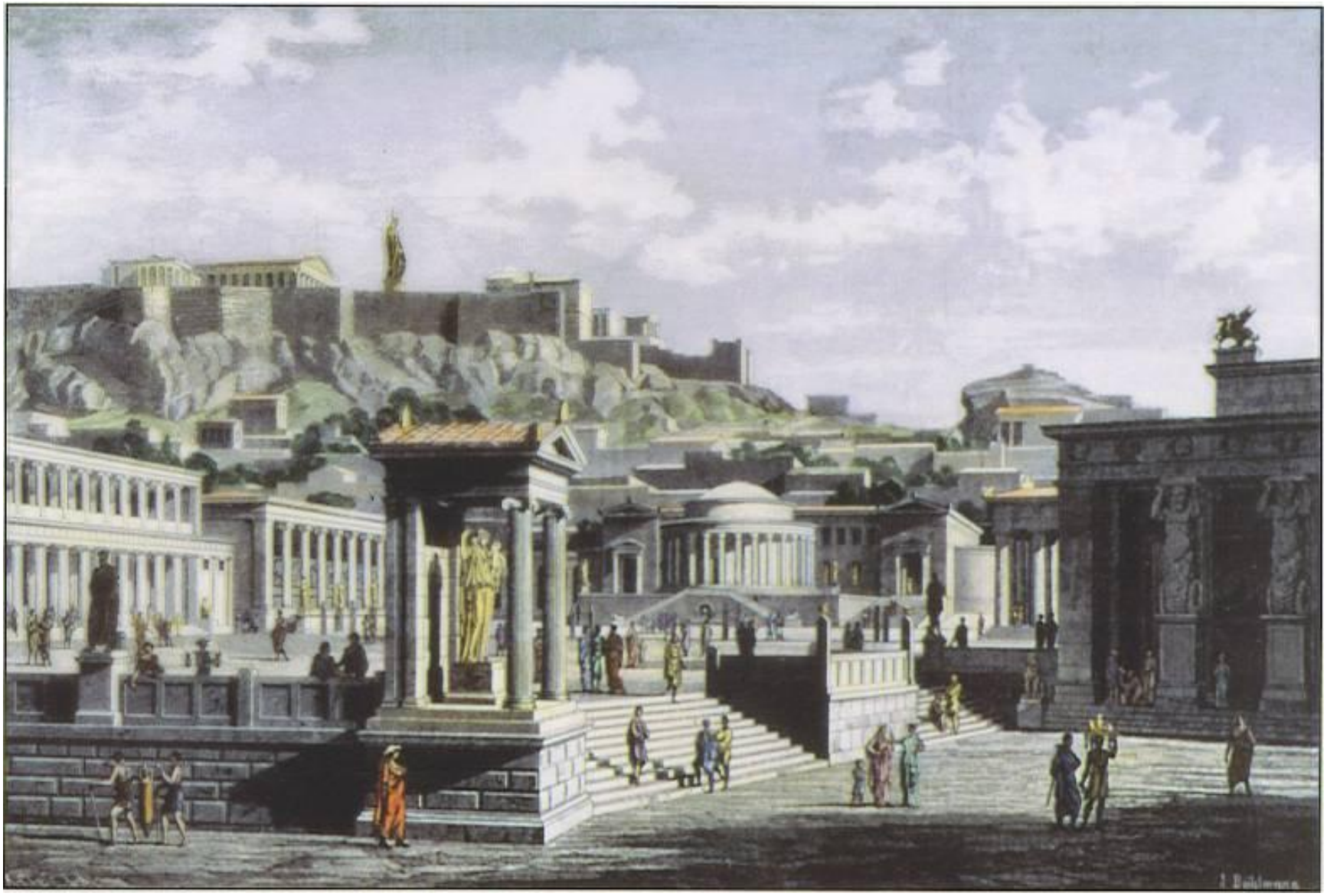

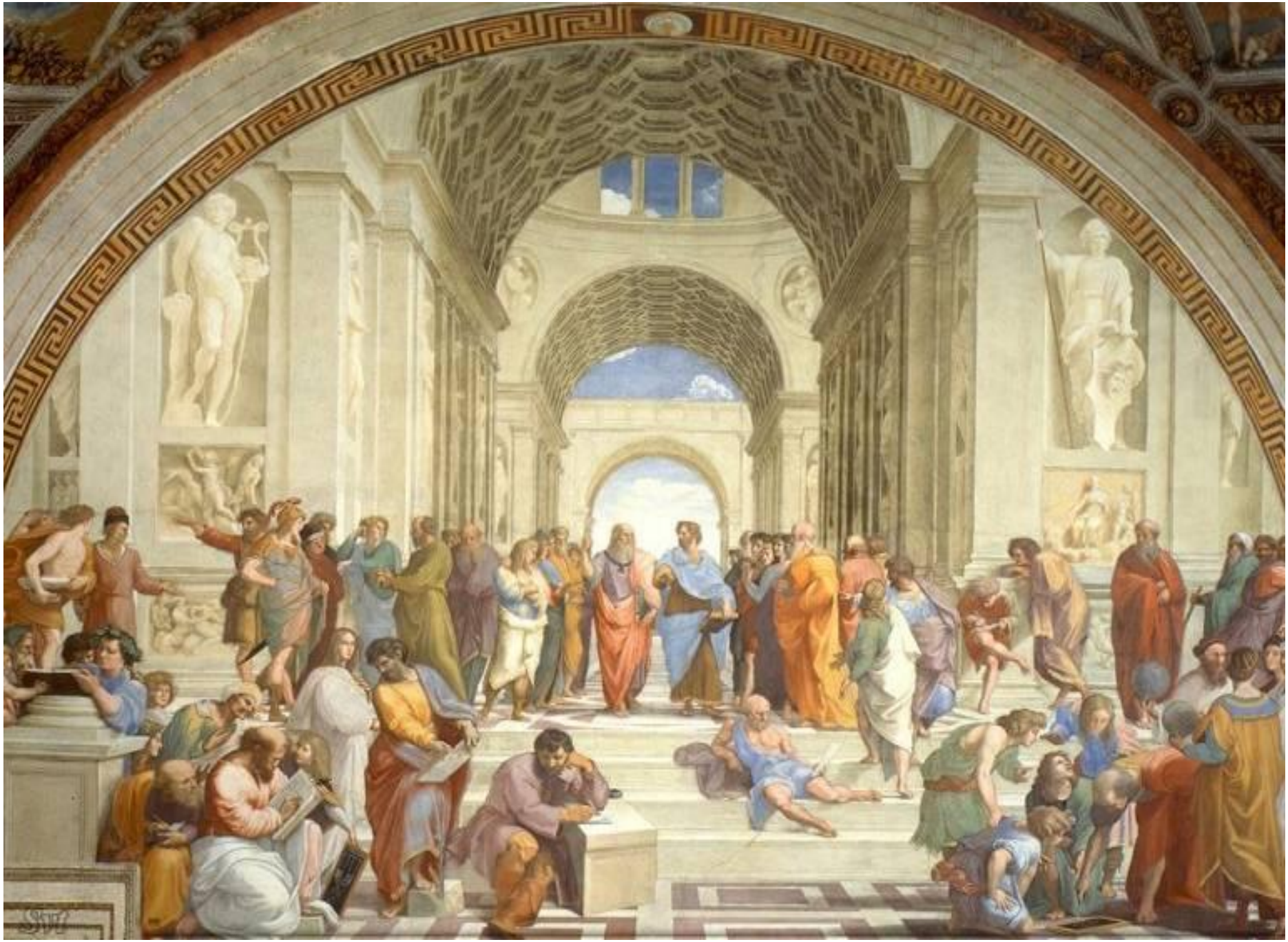

Выпишите новые термины.

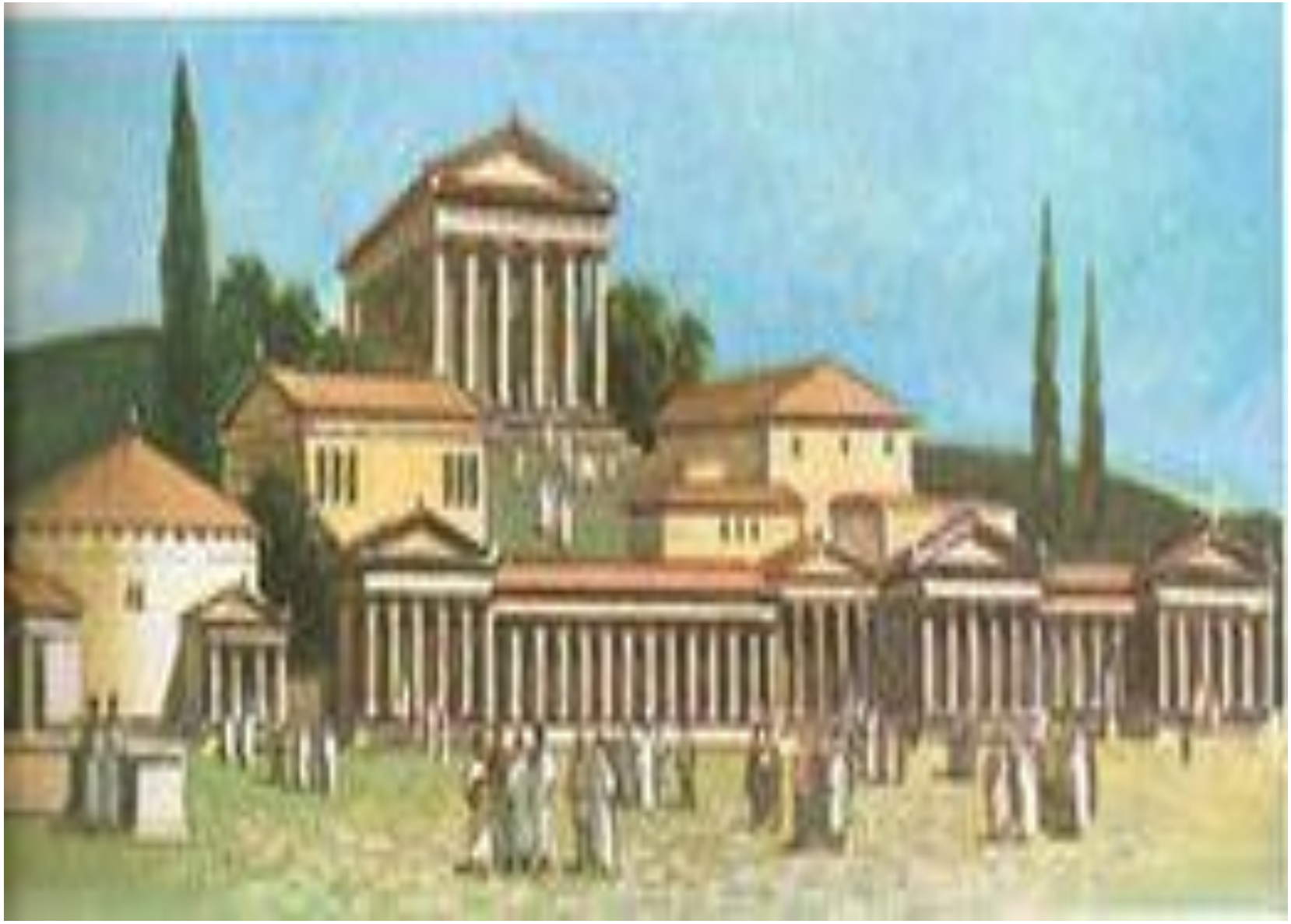

Район Акрополь

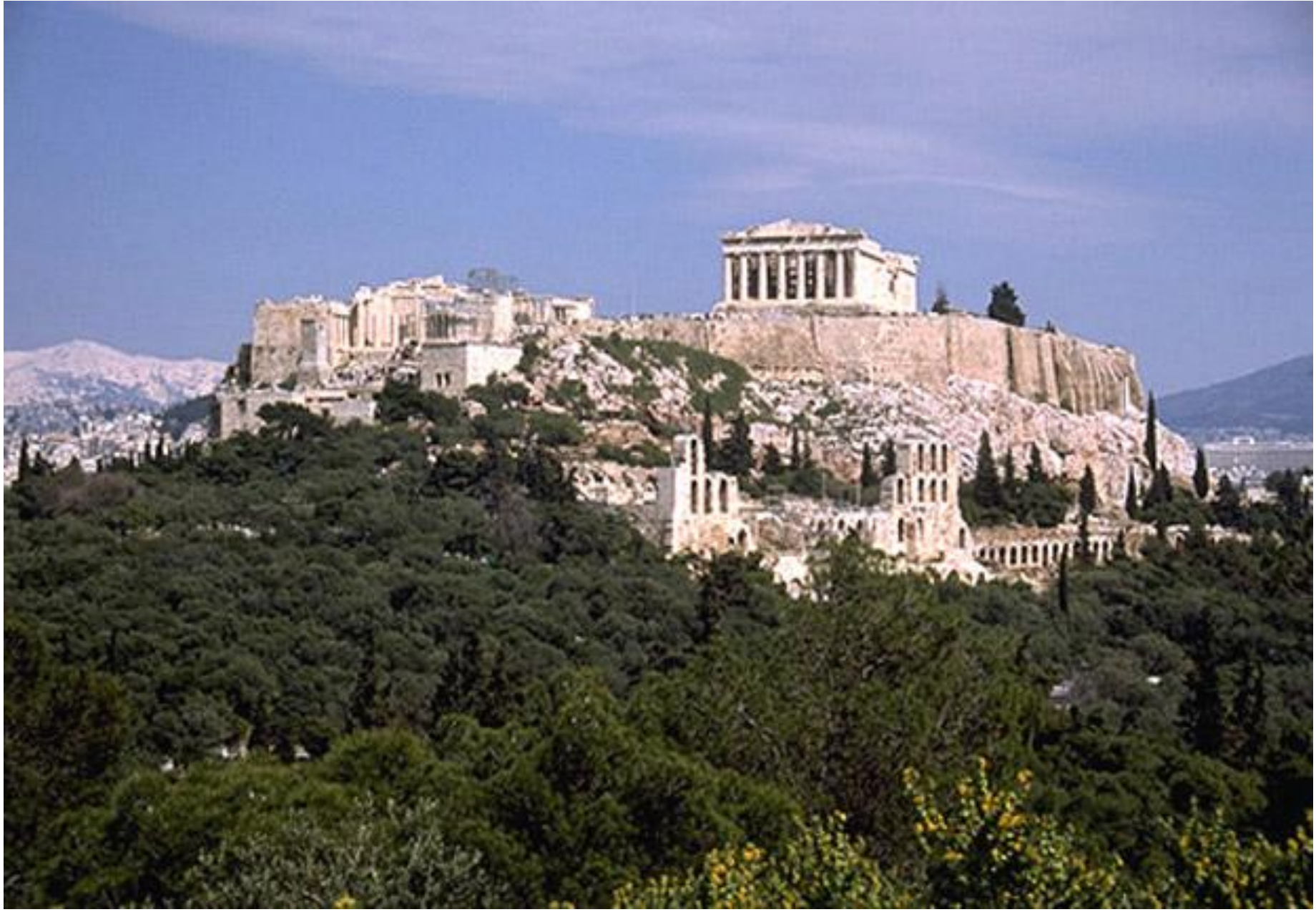

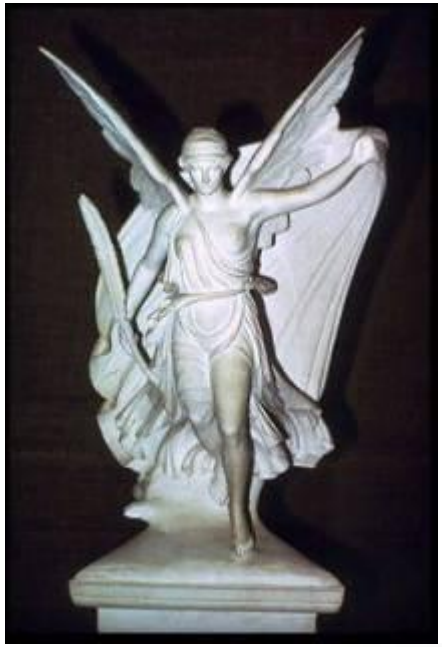

Что здесь изображено?

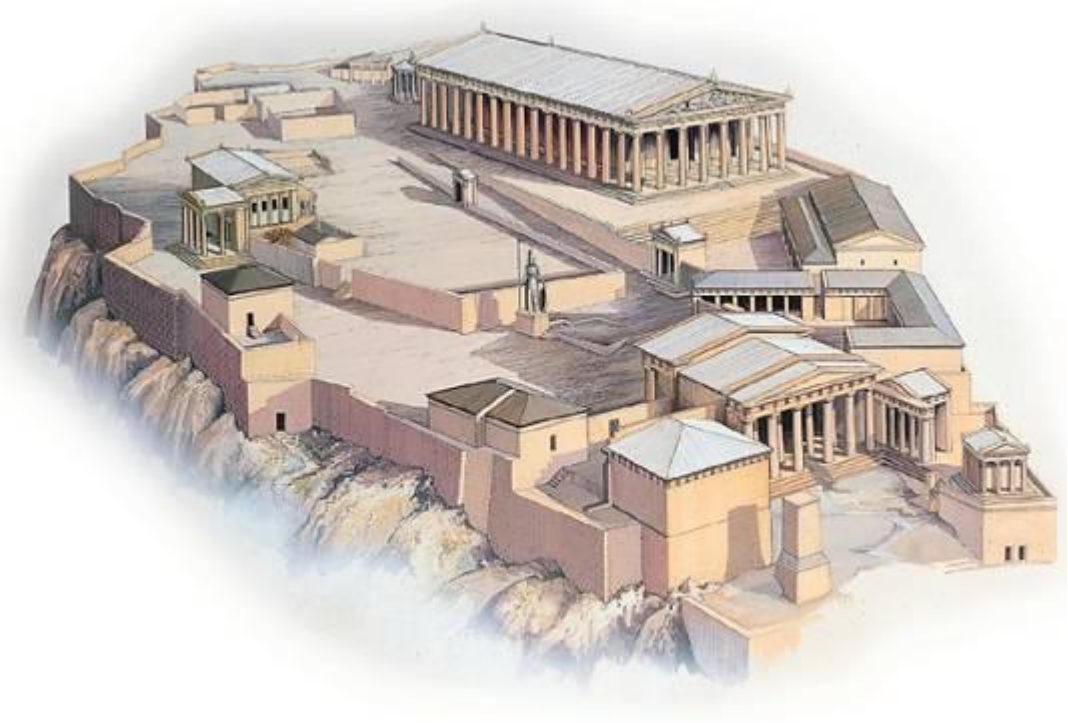

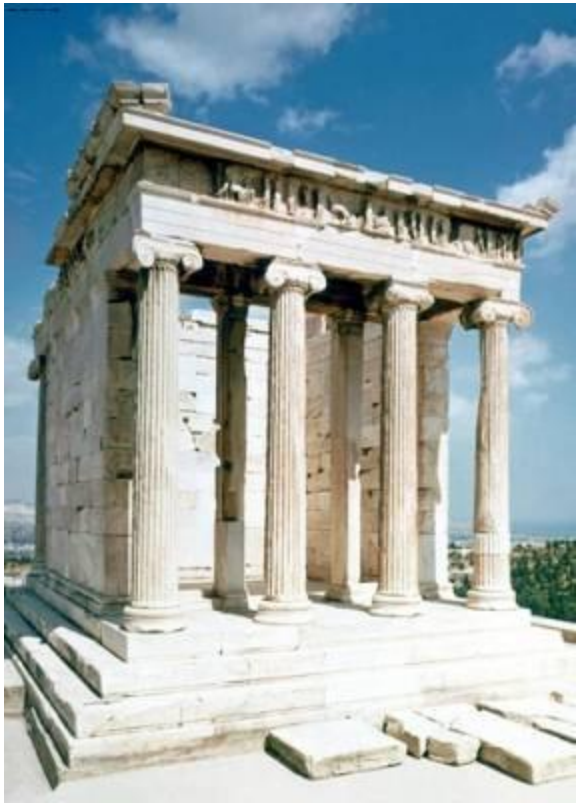

???

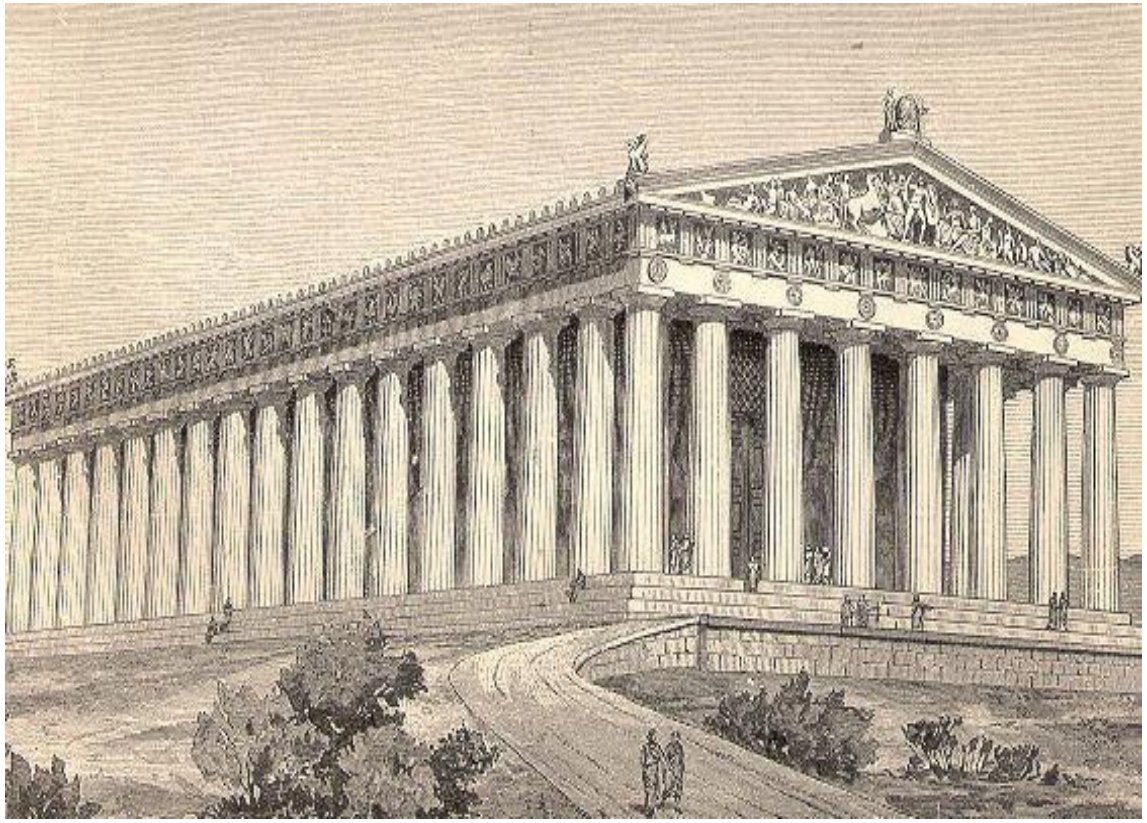

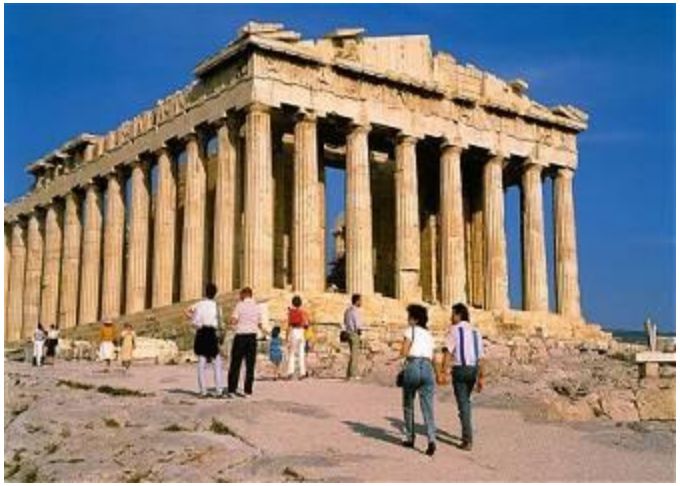

С какой легендой связано это место?

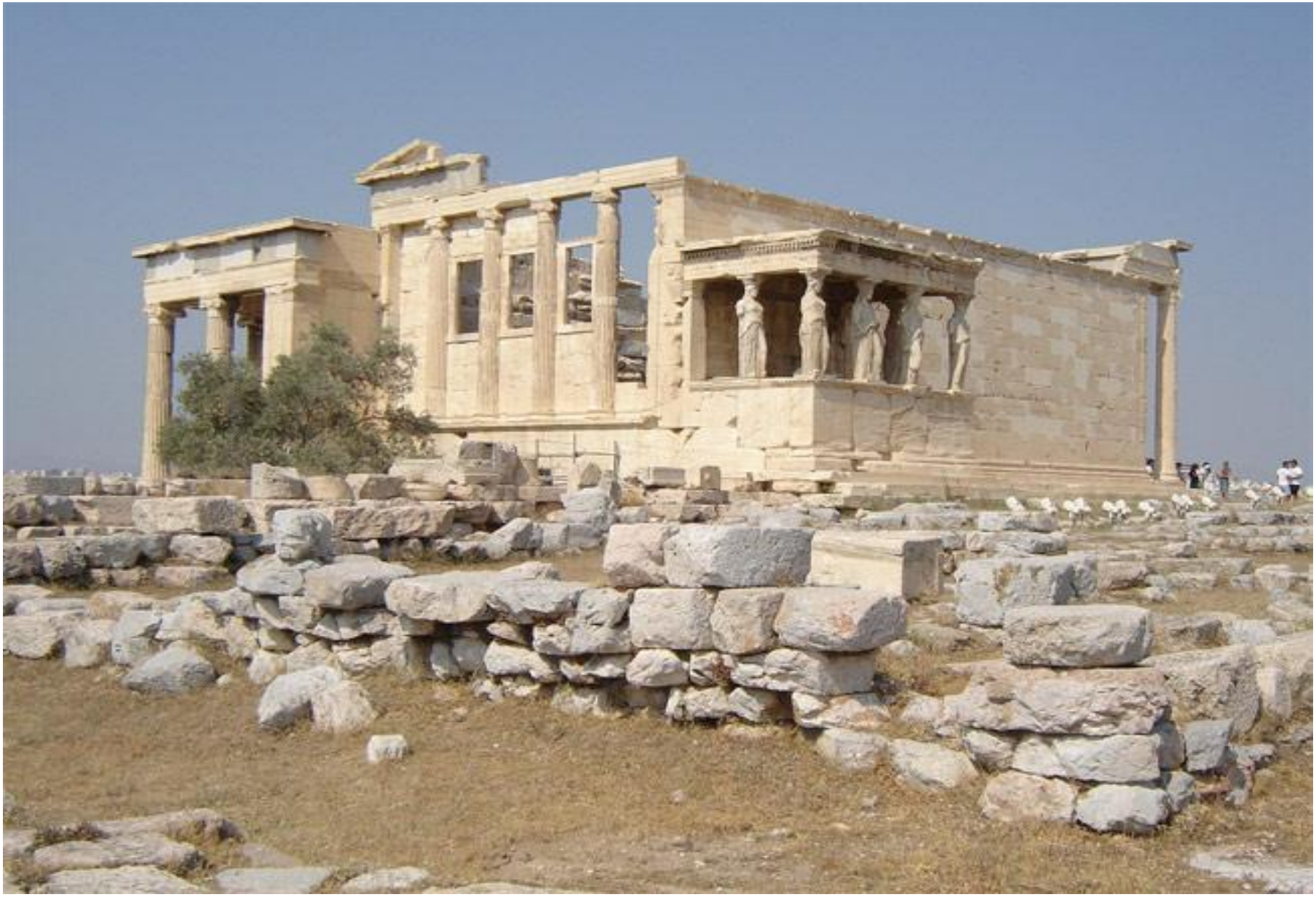

Сделайте вывод.

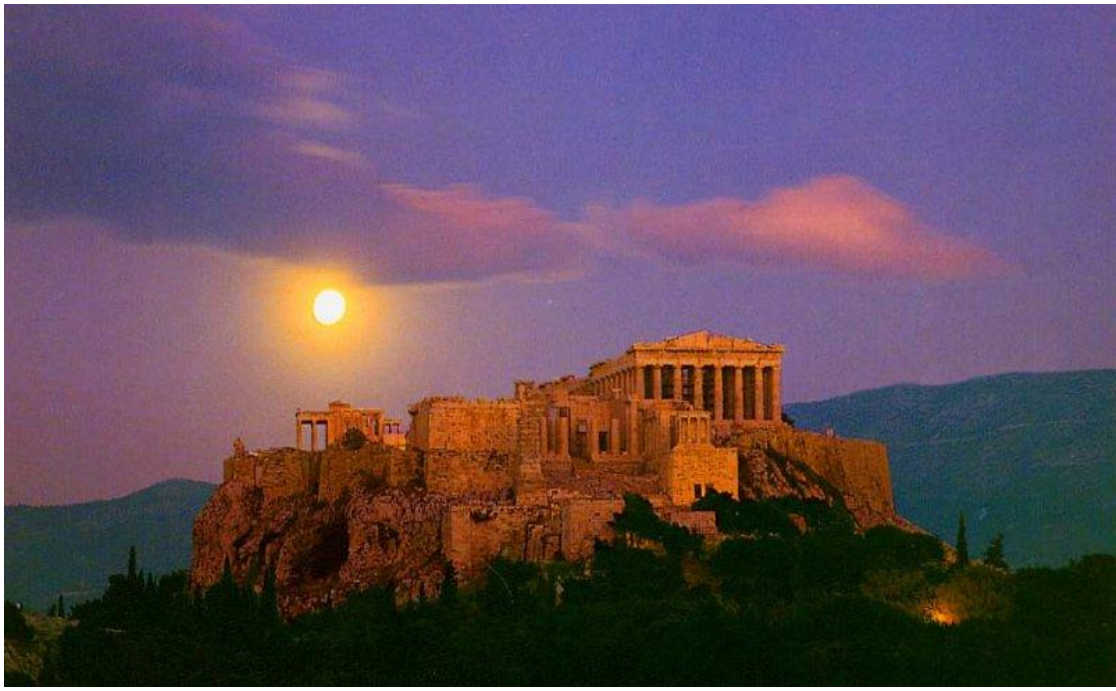

- **От древних Афин сохранилось немногое, но….**

Проверь себя. Найдите в тексте ошибки.

«Афины»

В области Лаконика в 6 км от моря возник на Акрополе славный город Афины. Афиняне гордились своим правлением, которое называли аристократией, то есть властью народа.

В 954 г. до н.э. реформатор Солон отменил долговое рабство, теперь только рабы-чужеземцы, которых звали «илоты», работали на афинян. Афиняне же главным своим делом считали войну и все время проводили в учениях. Афиняне презирали всякий труд.

Произошли изменения и в управлении Афинским полисом. Теперь не только знатные, но и богатые представители демоса могли стать геронтами. Большую роль играл ареопаг, который выбирал архонтов и судей. Судьи голосовали криком. Так на заседании ареопага принимались законы, объявлялась война.

В афинских школах и гимнасиях.

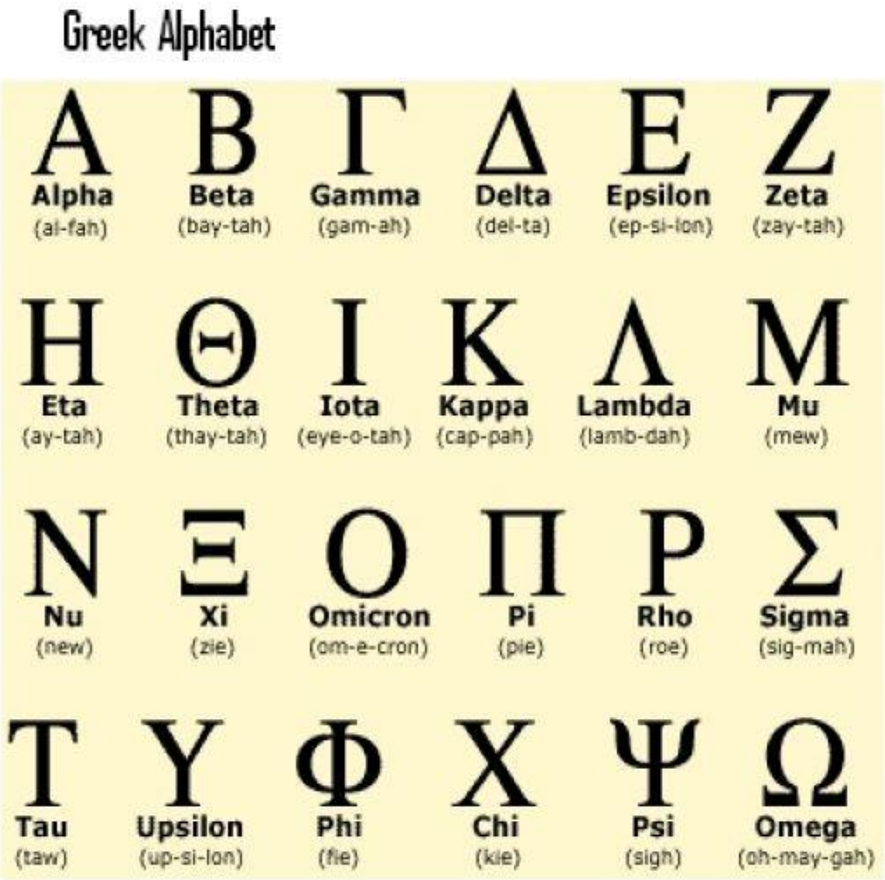

- **Составь вопросы по теме (п.38) для своего соседа.**
- **Проверь его ответы.**

Проверь себя!

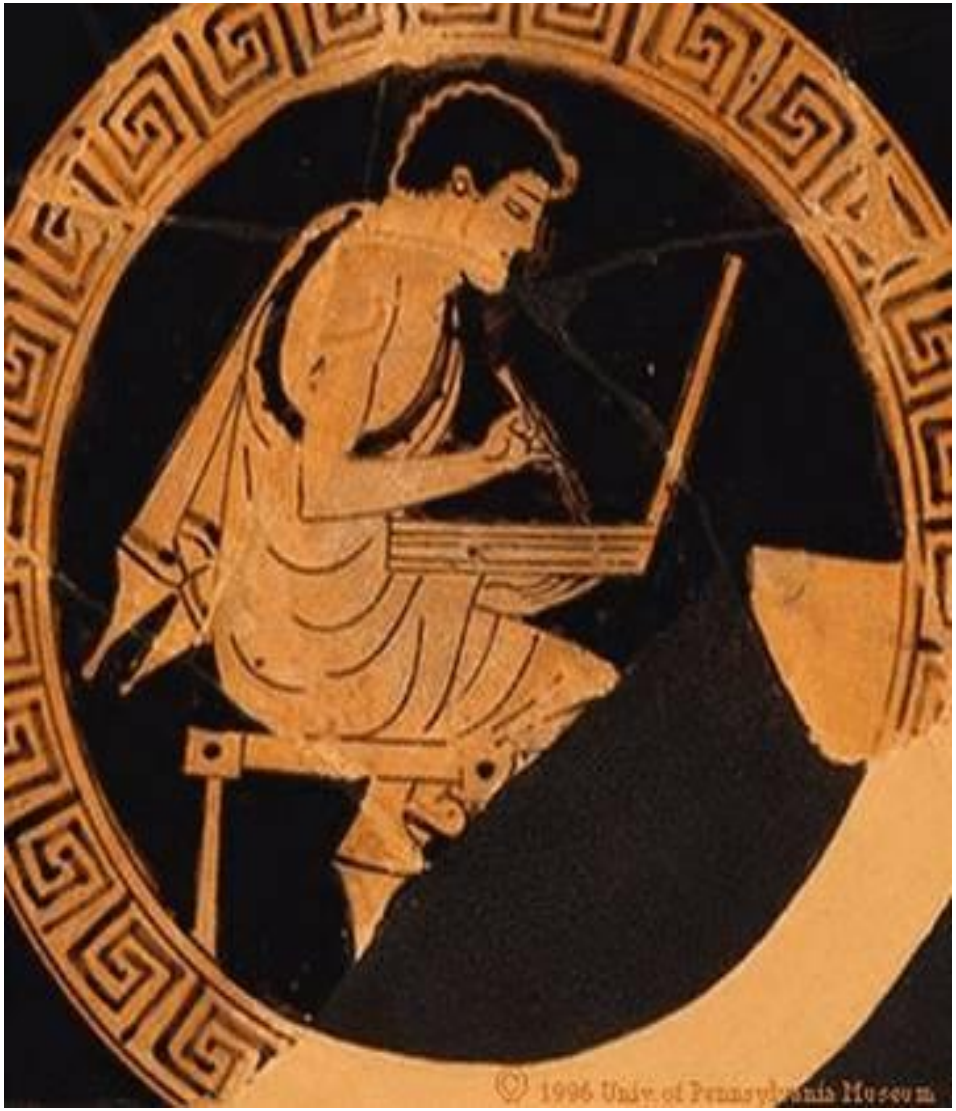

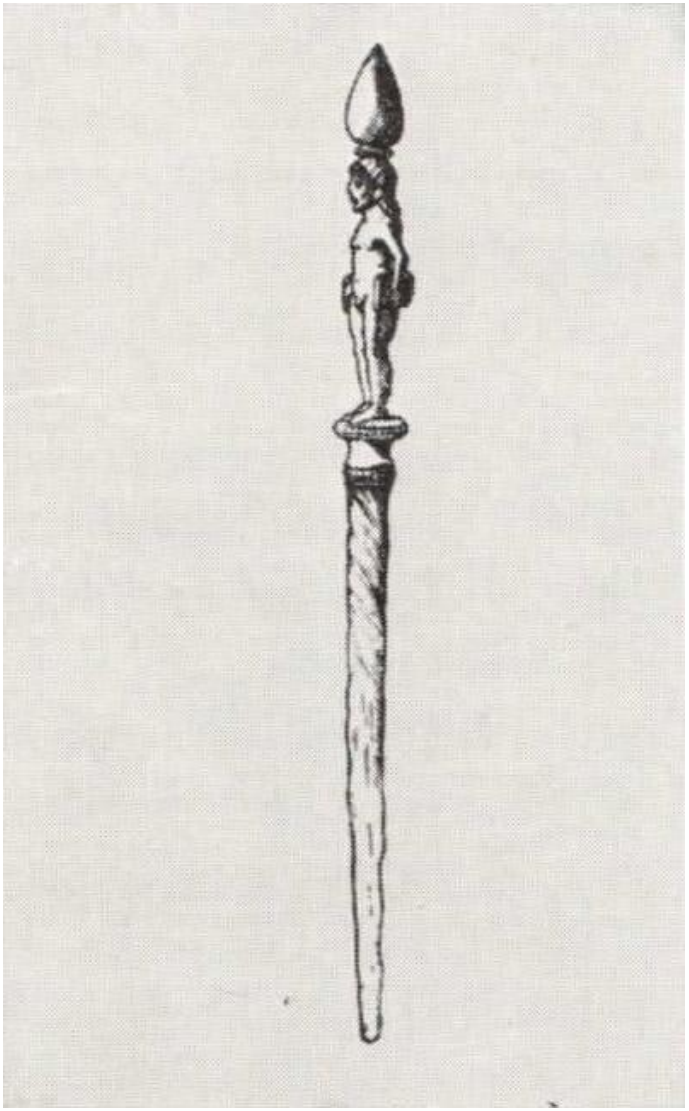

Проверь себя!

- Афинский стратег Перикл узнав о том, что какой-то раб сломал ногу, воскликнул: “Вот еще одним педагогом стало больше!” Что он имел в виду? Кого в Греции называли педагогами? А кого называют педагогами в наши дни?

Исправьте не менее 6 ошибок в тексте:

- **Афинскую школу посещали все дети с 8 лет. Опытные педагоги проводили занятия. В обычной школе учились красноречию, музыке, поэзии. В палестрах мальчики учились читать, писать, считать. А в гимнасиях все занимались борьбой, слушали выступления известных стратегов, которые излагали свои взгляды по различным наукам.**

Узнай об этих людях.

Геродот

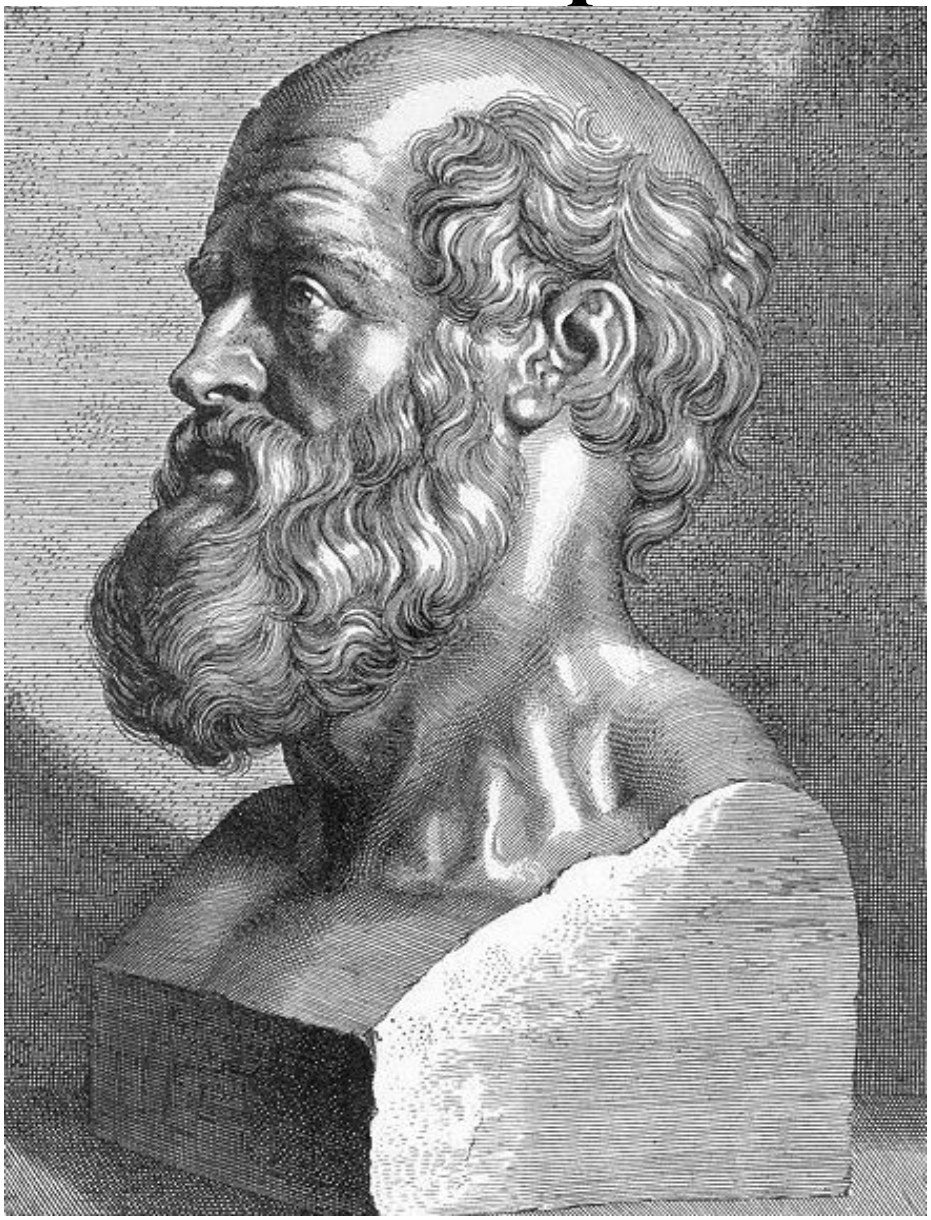

Эратосфен

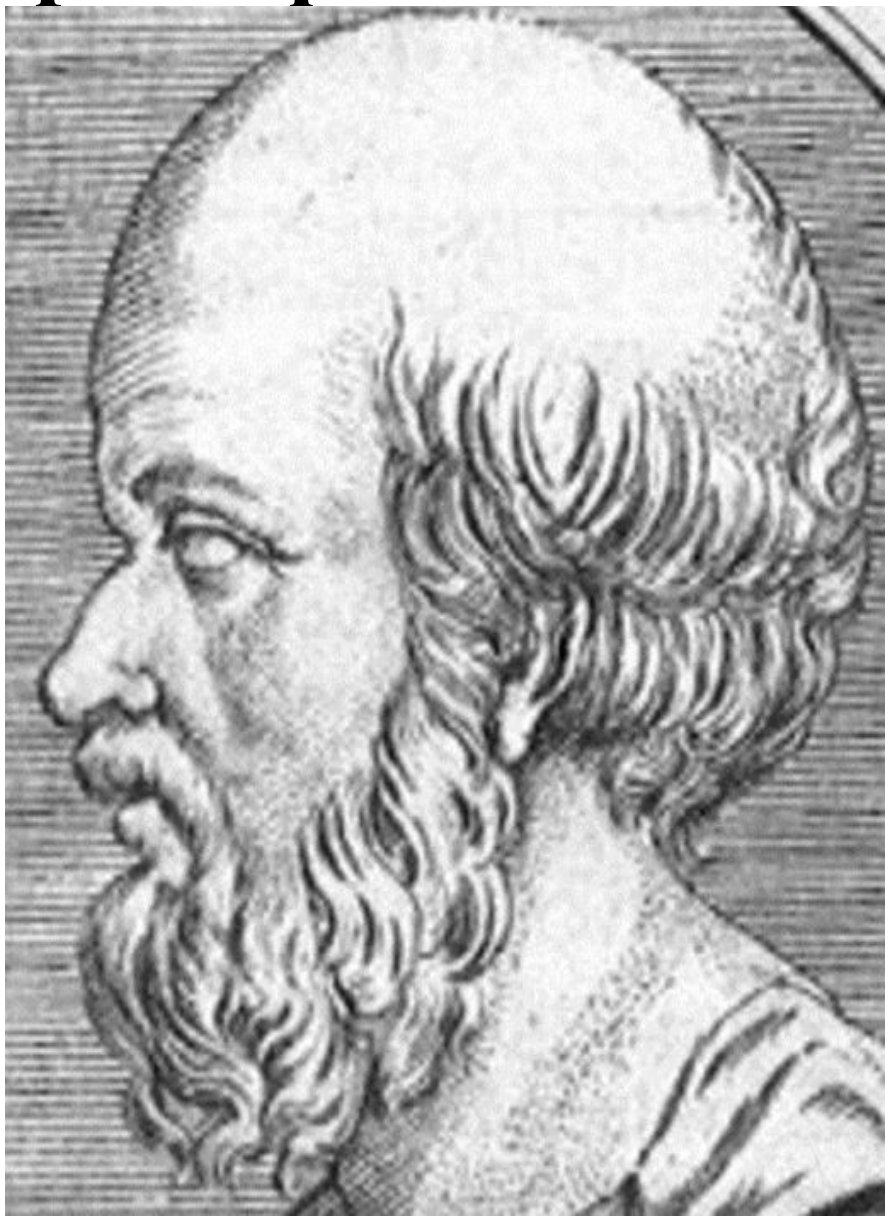

Пифагор

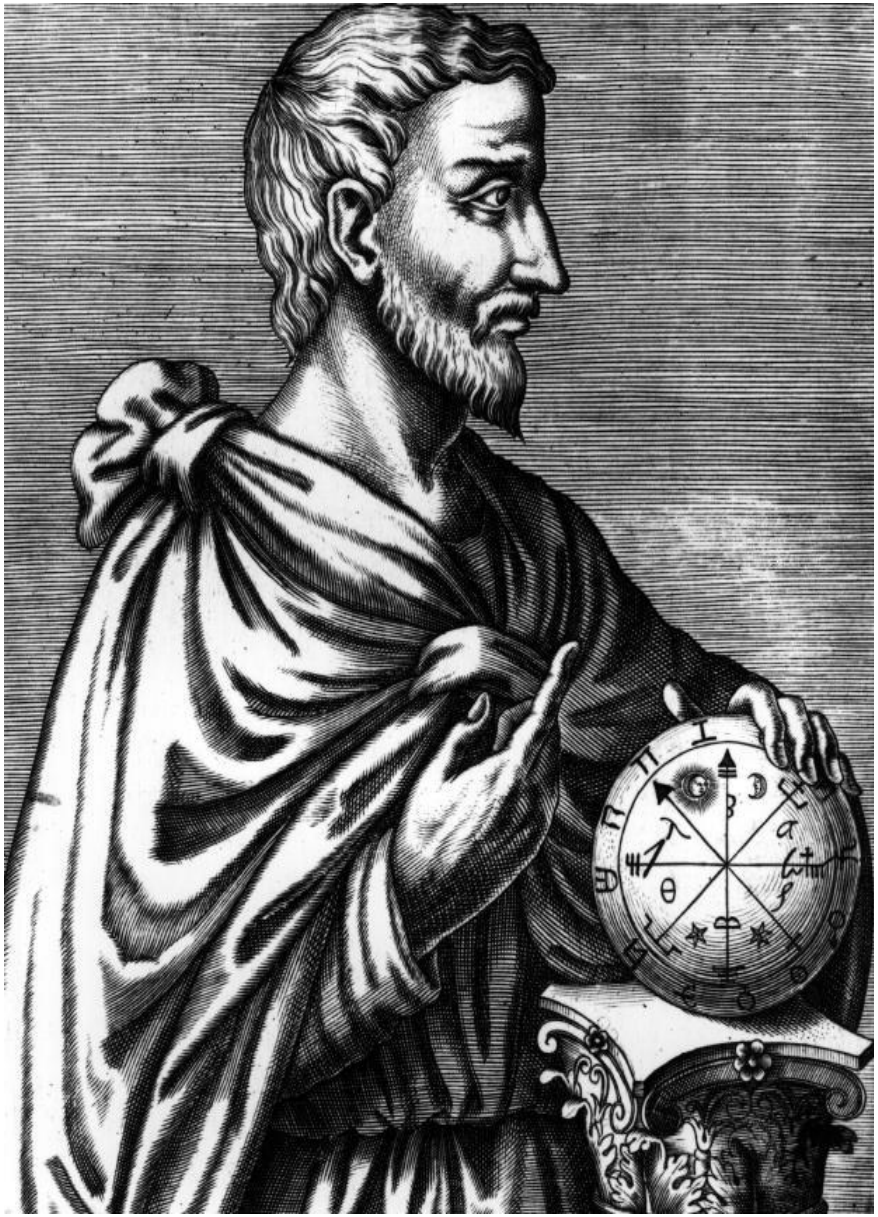

Эвклид

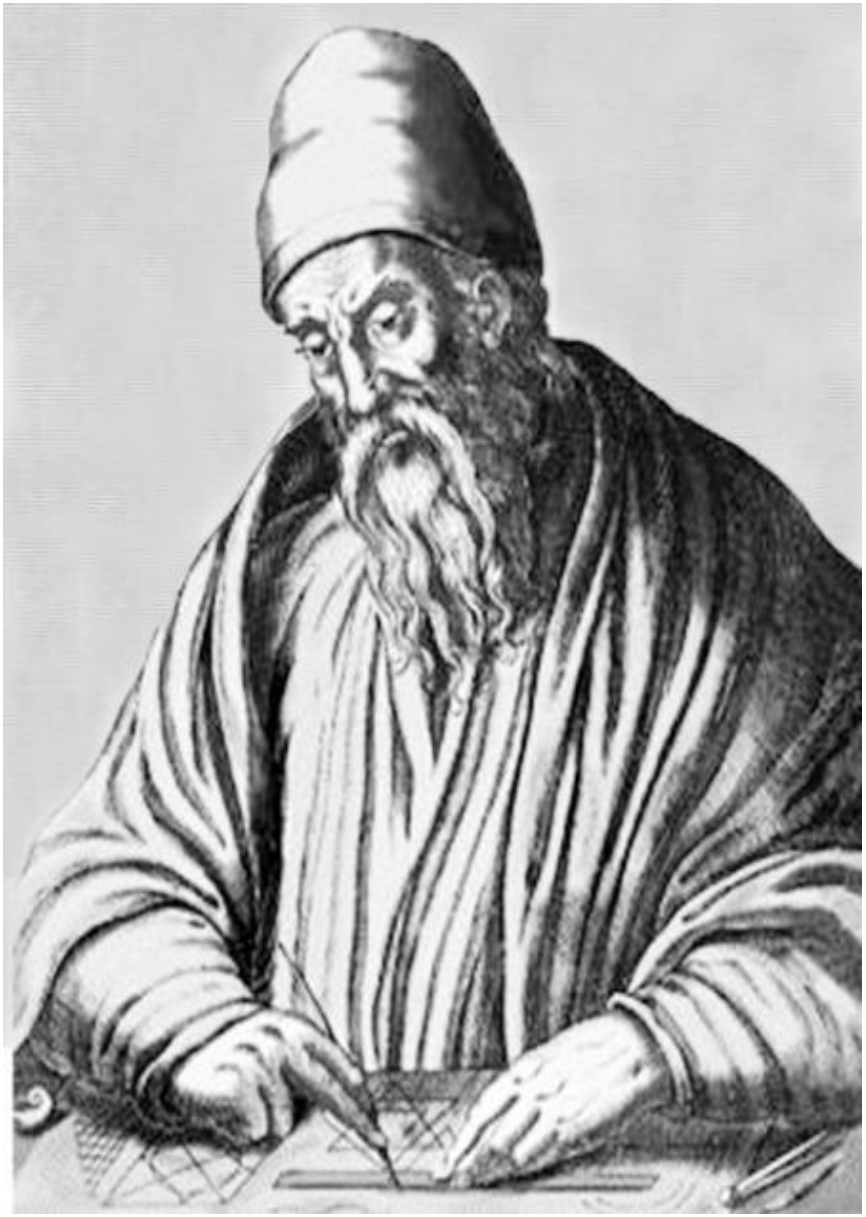

Парменид

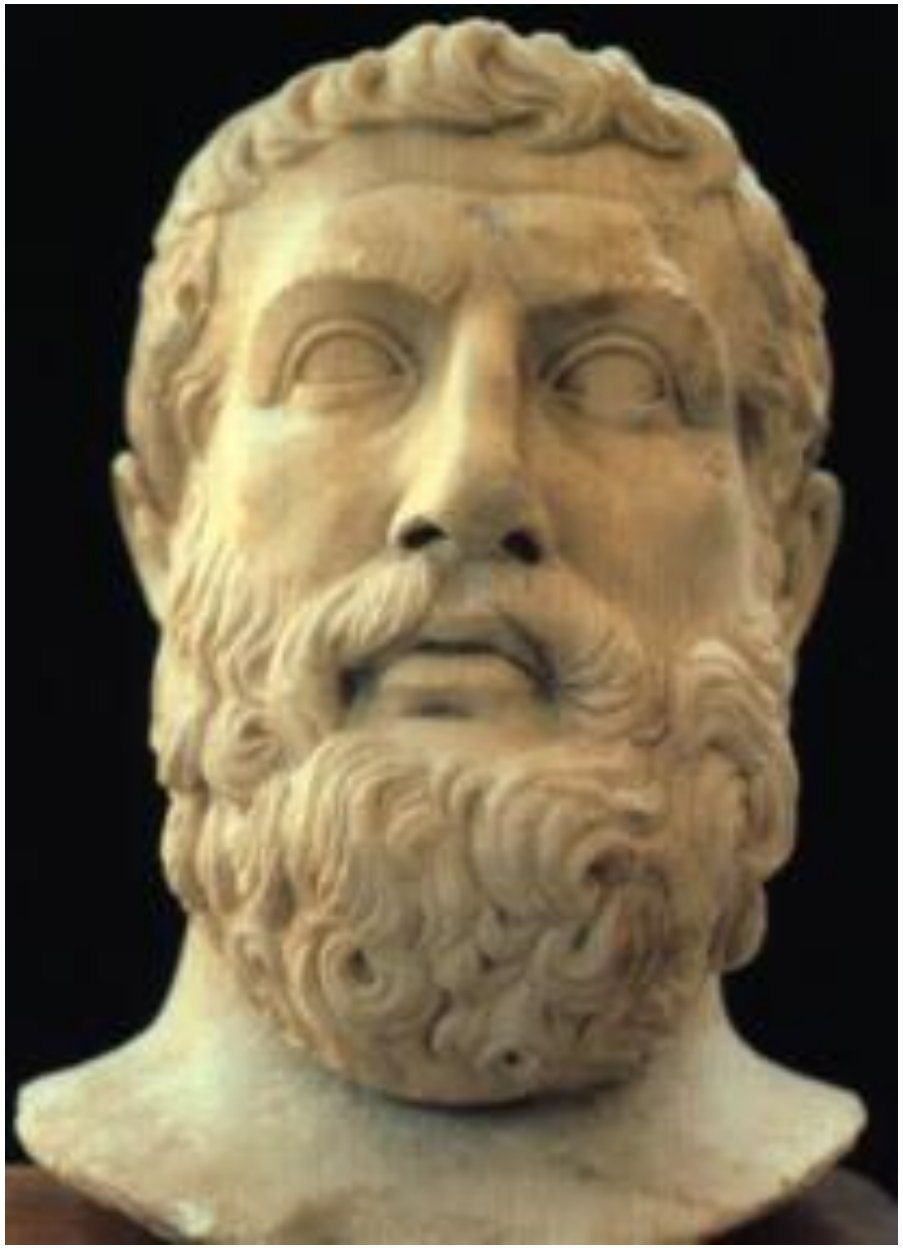

Сократ

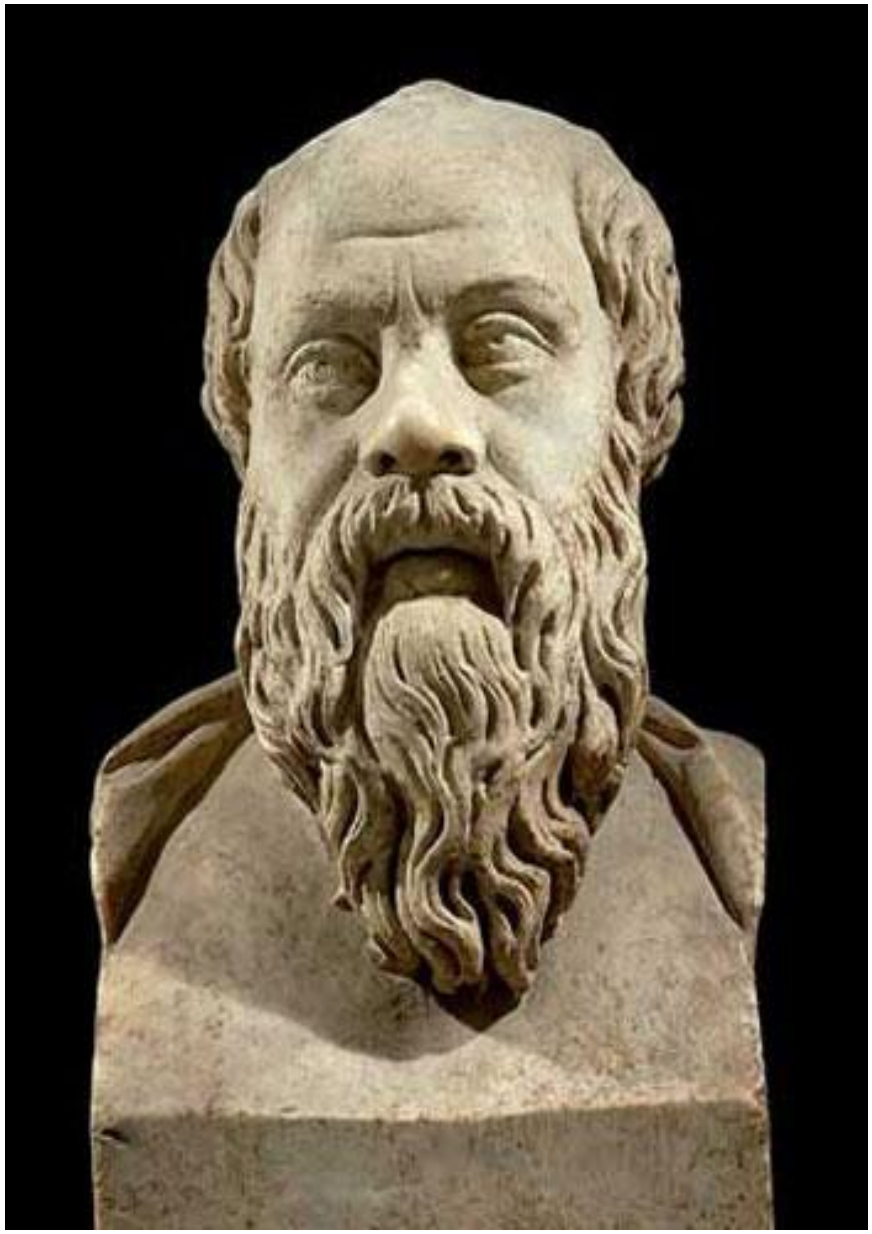

Домашнее задание.

Составьте расписание уроков:

I вариант – в греческой школе

II вариант – в палестре

В греческом театре.

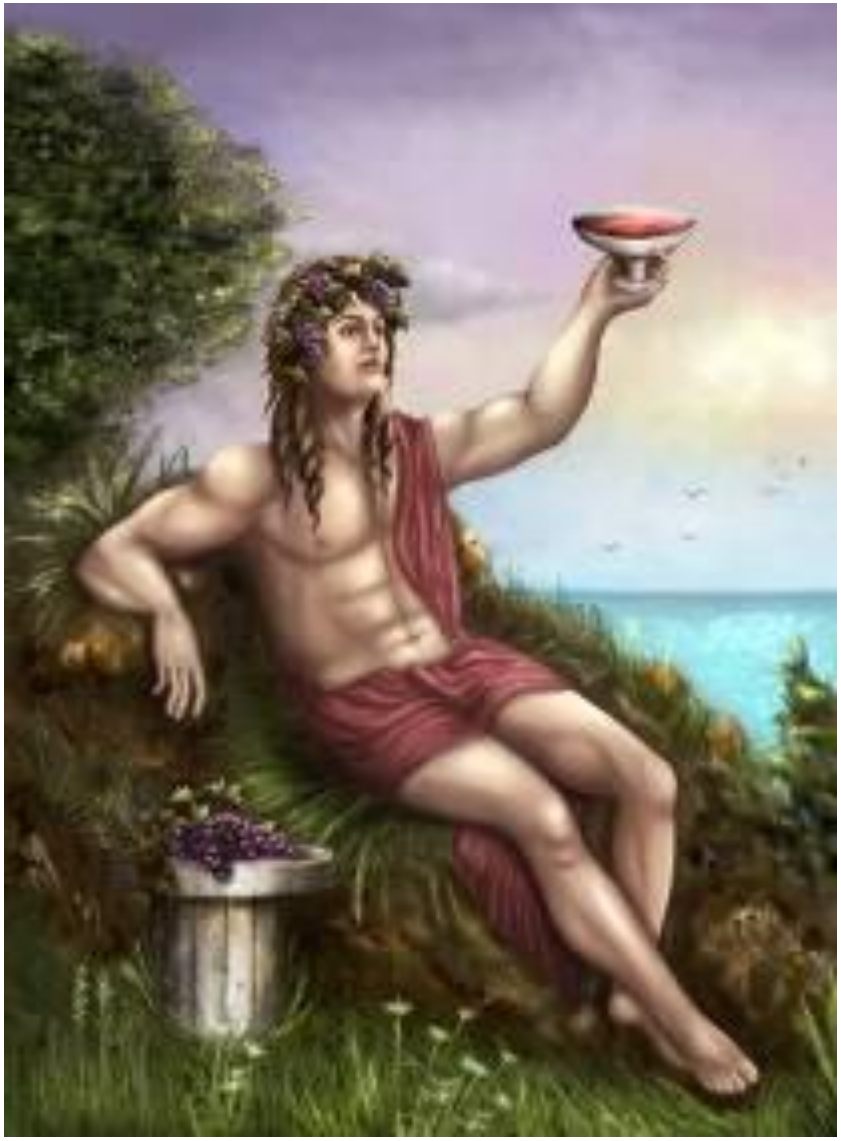

- **Театр возник в Древней Греции более 2500 лет назад в честь Великих Дионисий**

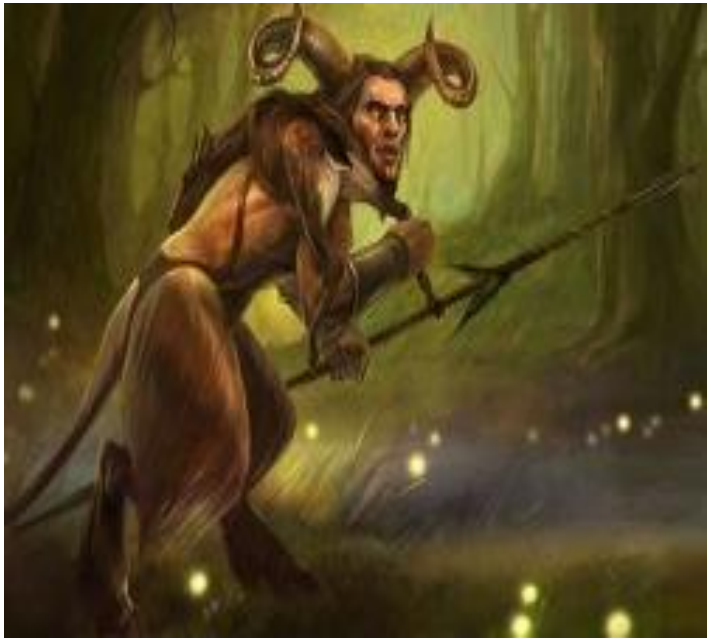

Назовите отличительные черты греческого театра.

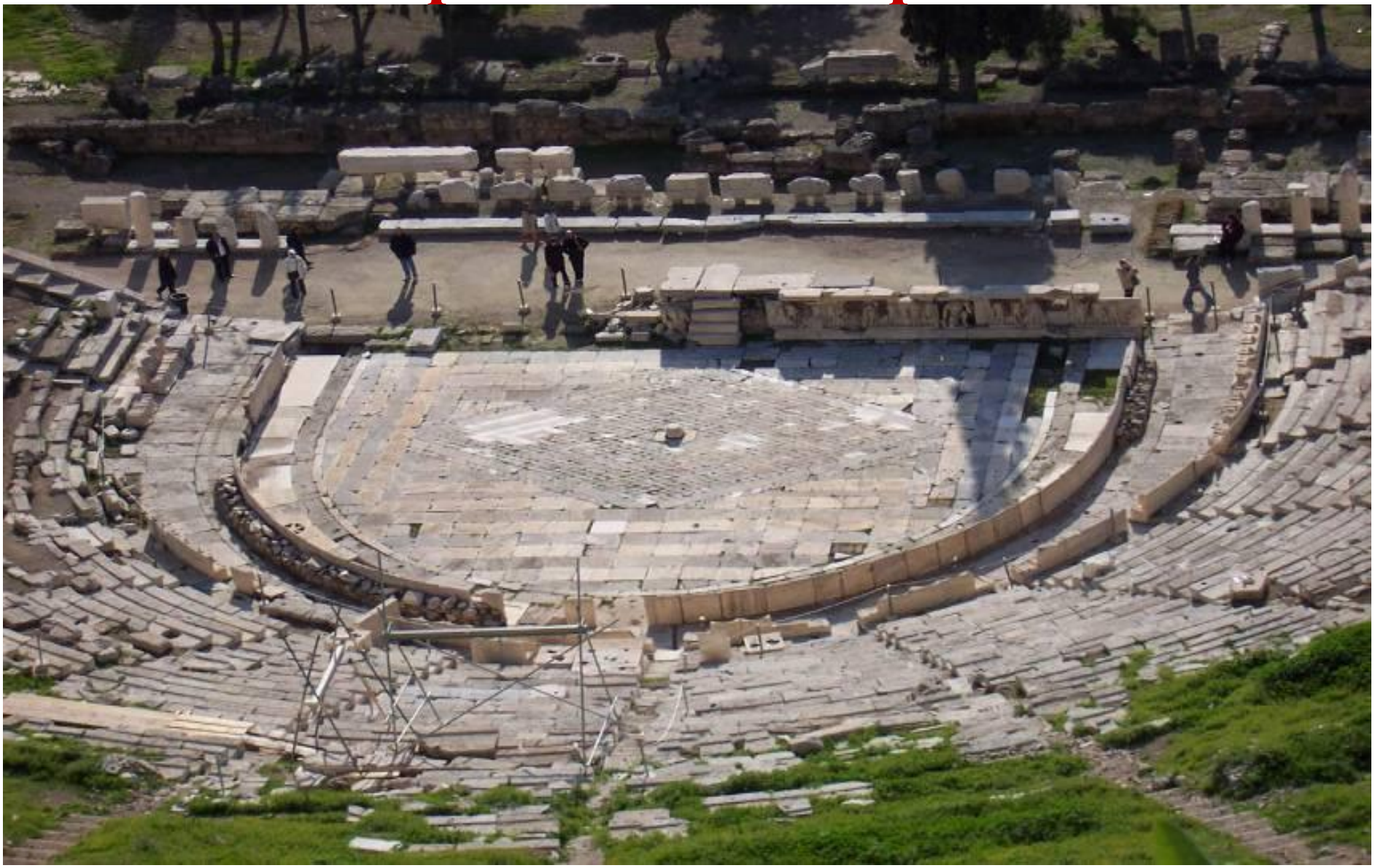

Узнайте новые термины и прочитайте текст.

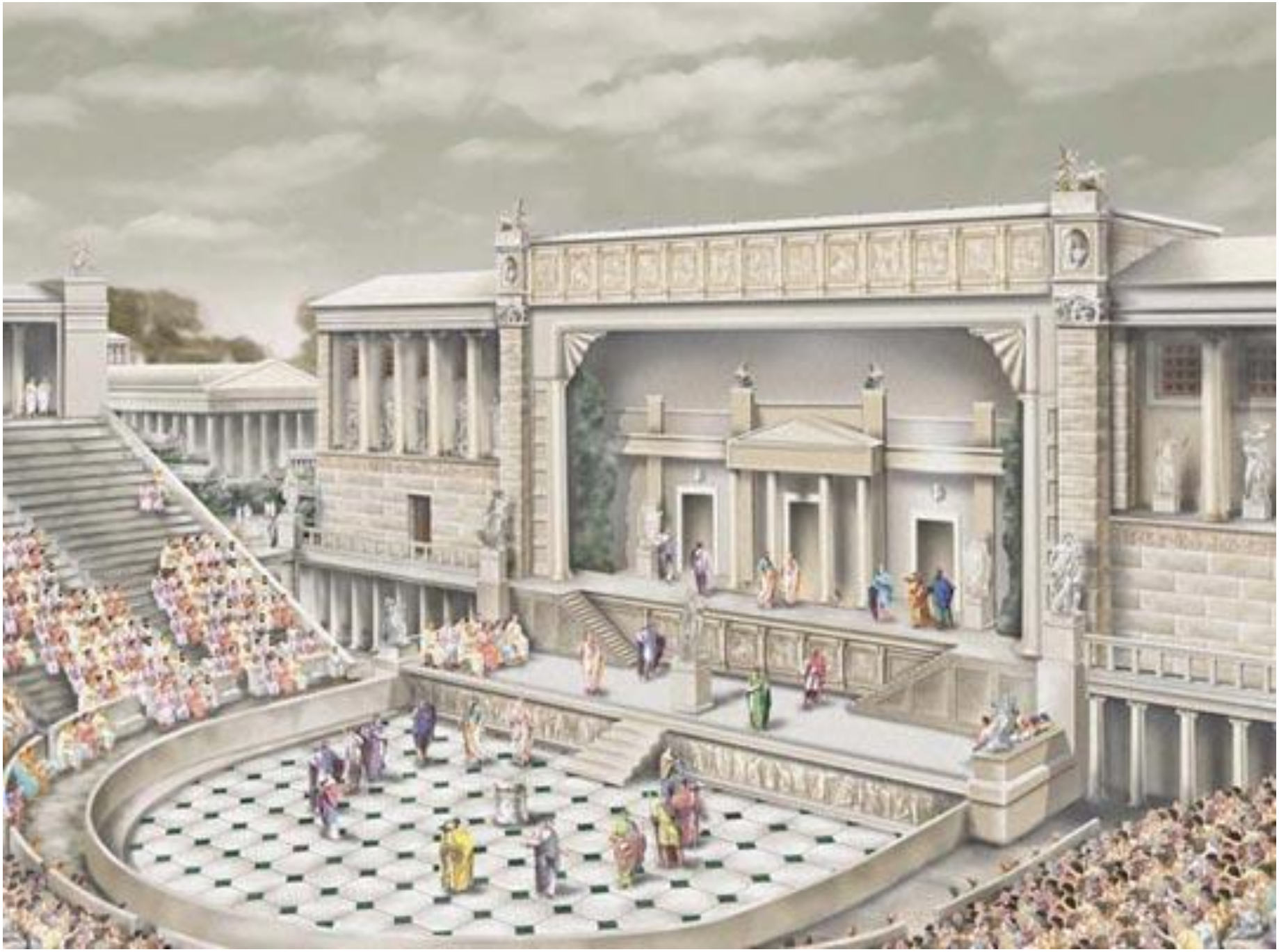

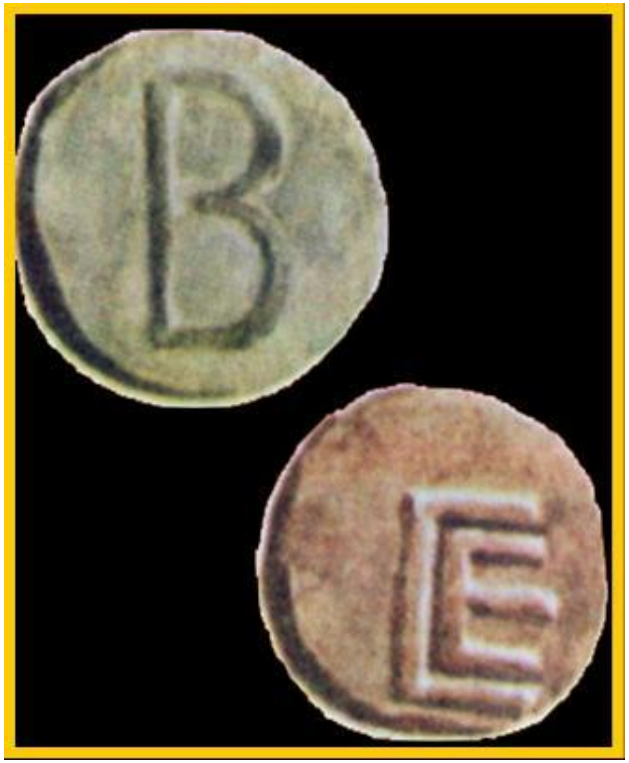

- **… -** круглая или полукруглая **площадка, на которой выступали актёры** и хор.
- **… - пристройка, примыкавшая к….** К её стене прикрепляли полотнища, изображавшие то вход во дворец, то берег моря. Внутри …. хранились костюмы и маски актёров.
- В первом ряду **для зрителей** сидели **почётные гости: ….**

Что это?

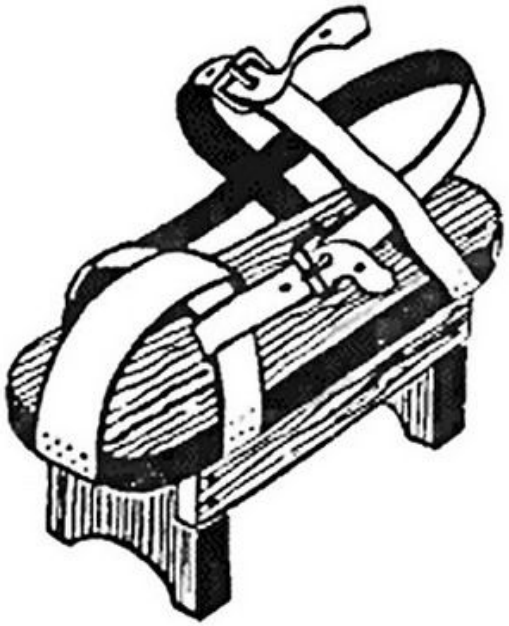

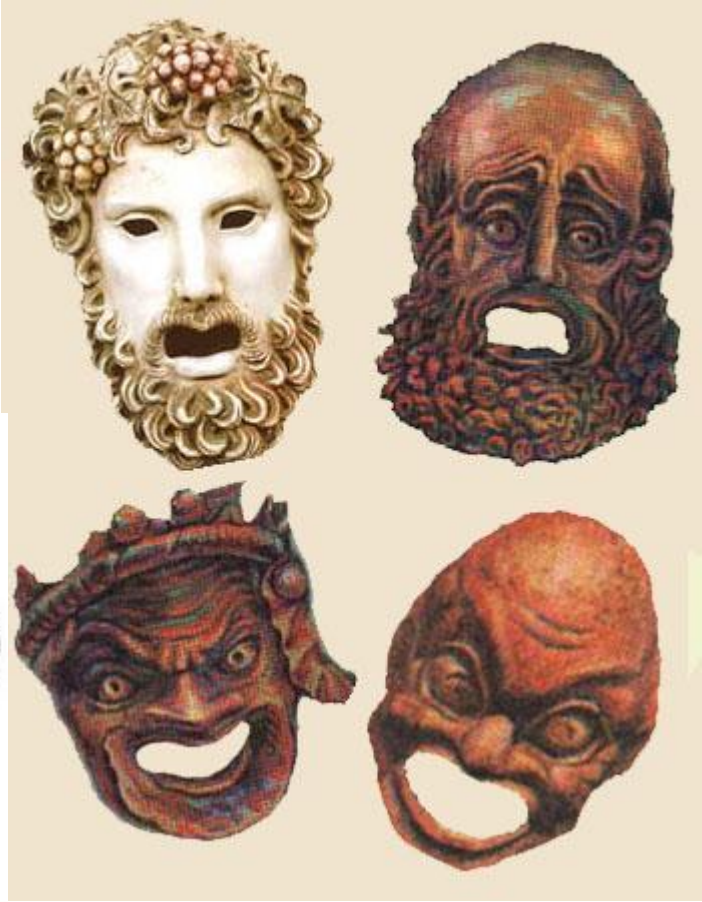

Проверь себя!

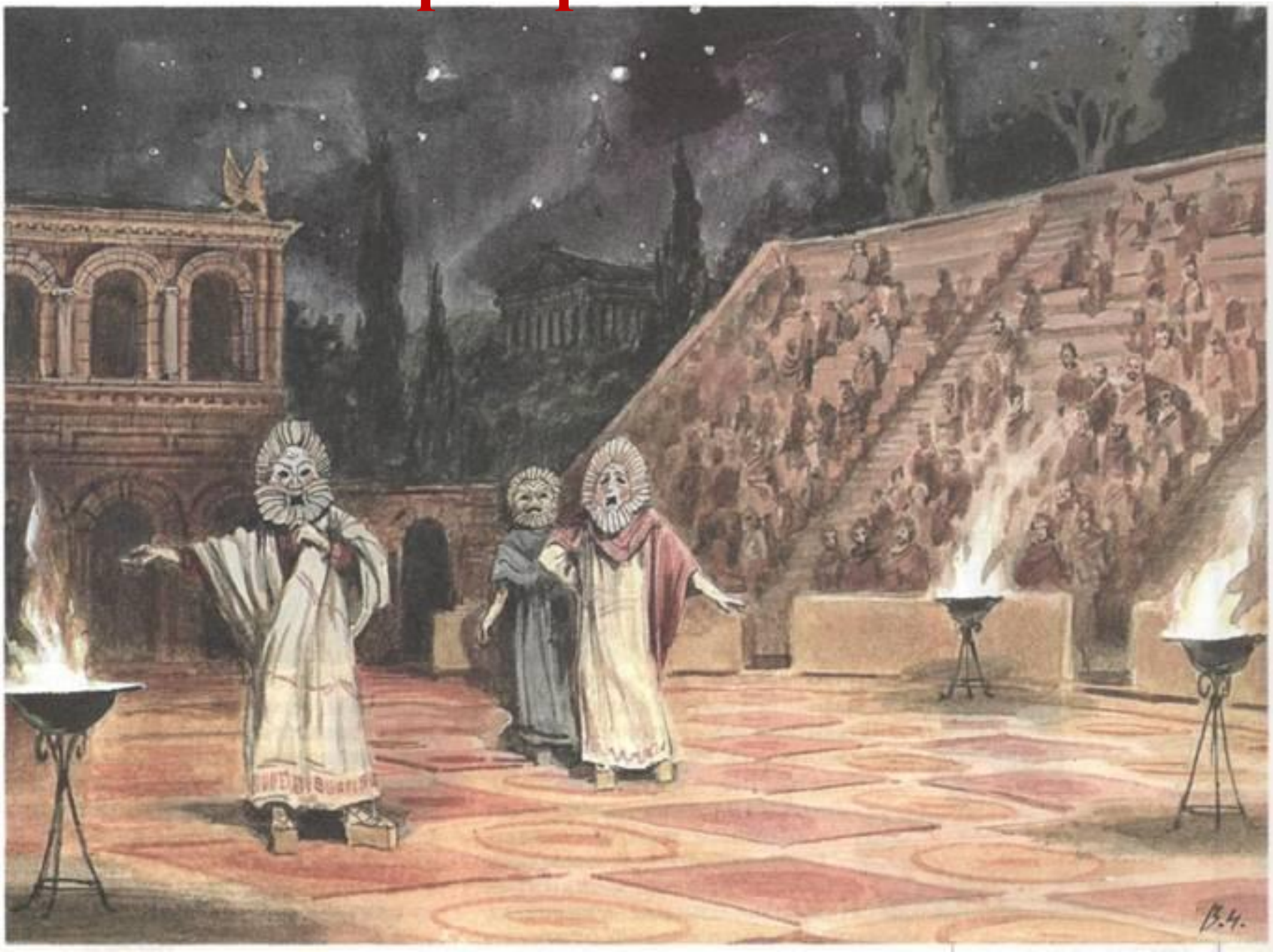

Виды театральных представлений.

Допишите.

- …- произведение, изображающее такие жизненные положения и характеры, которые вызывают смех. В комедии действующими лицами являлись обычные люди, современники автора и зрителей .

…-произведение, изображающее борьбу, личную или общественную катастрофу, обычно оканчивающуюся гибелью героя. В трагедии действовали герои мифов, боги и герои.

Определите вид представления.

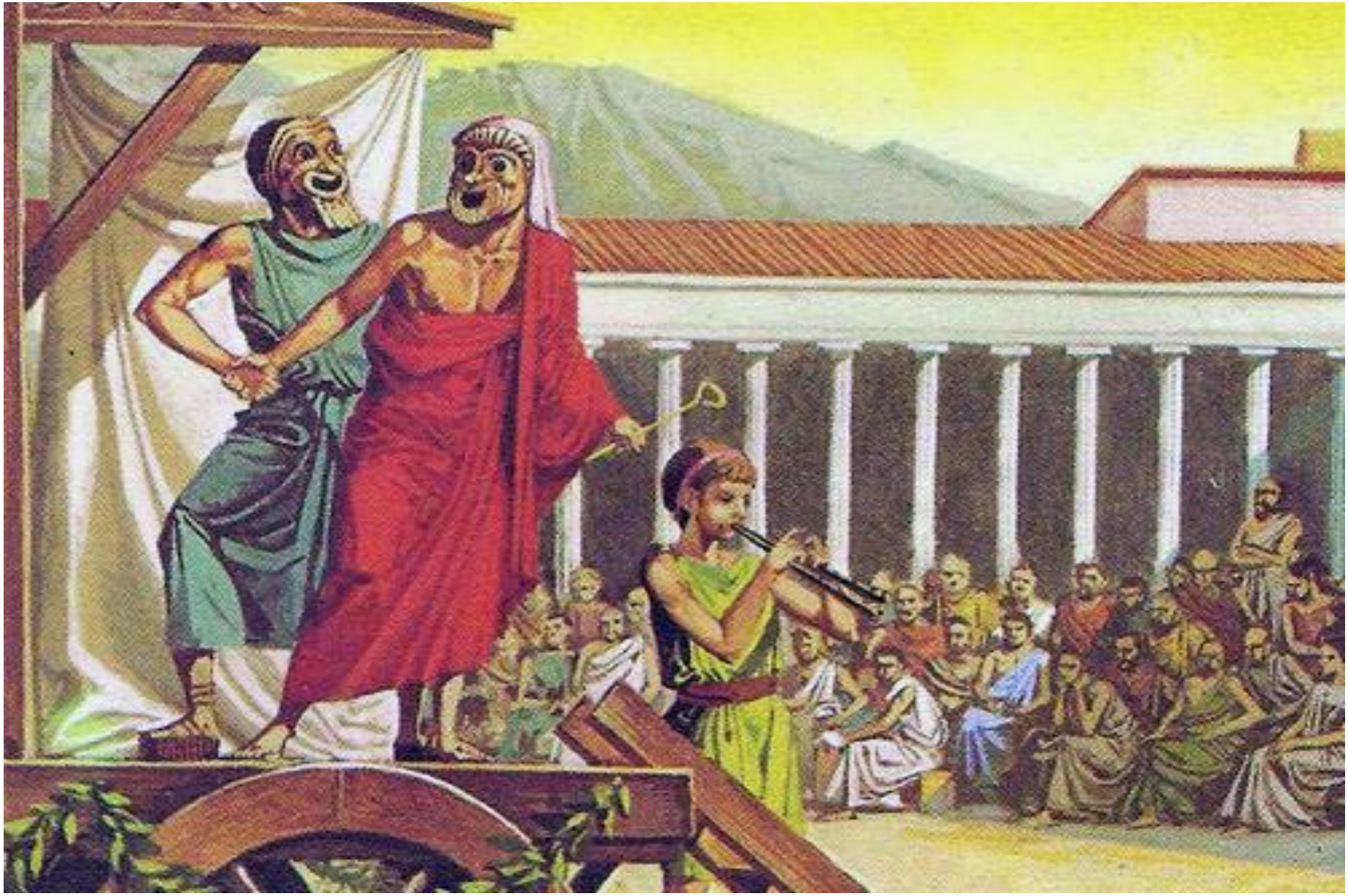

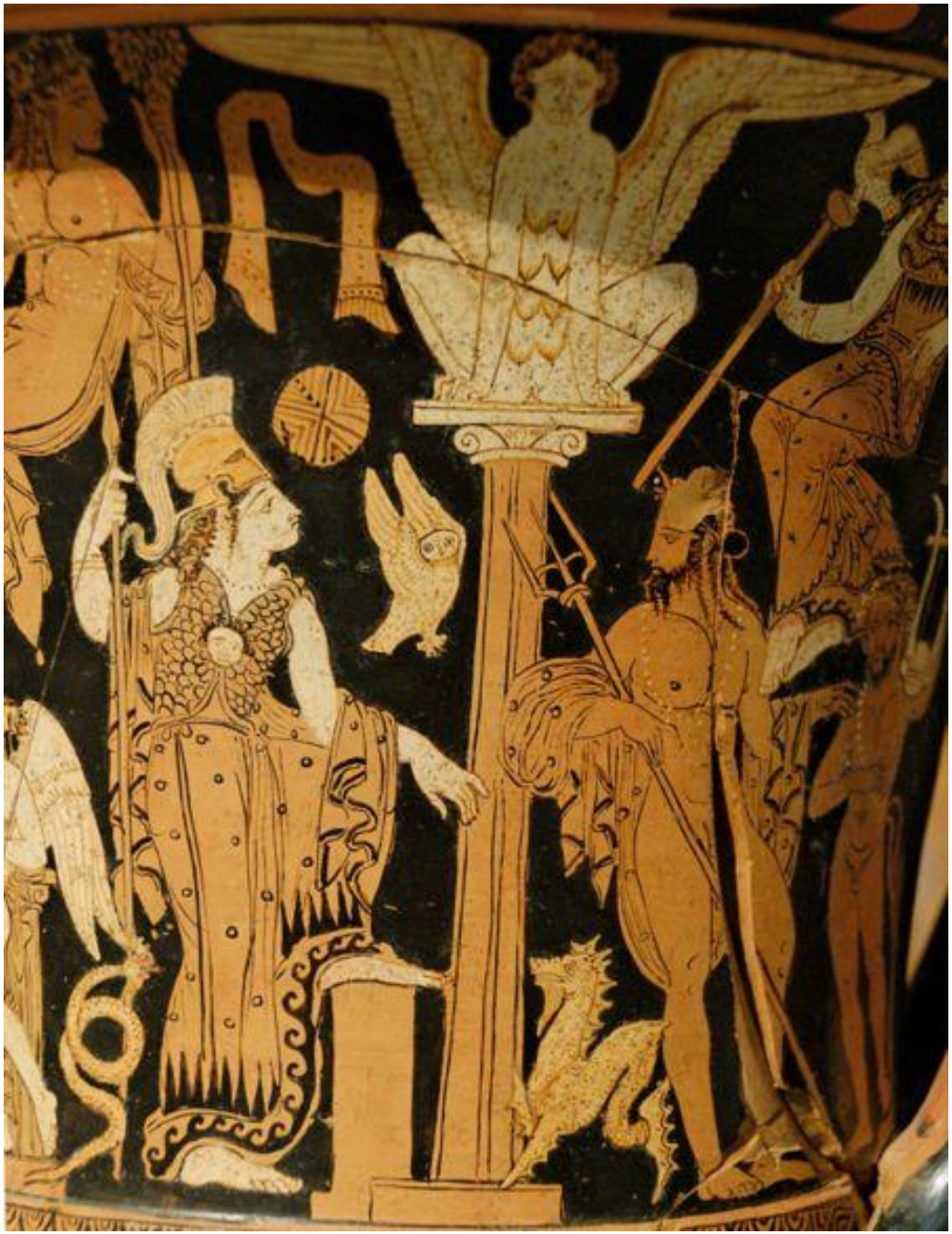

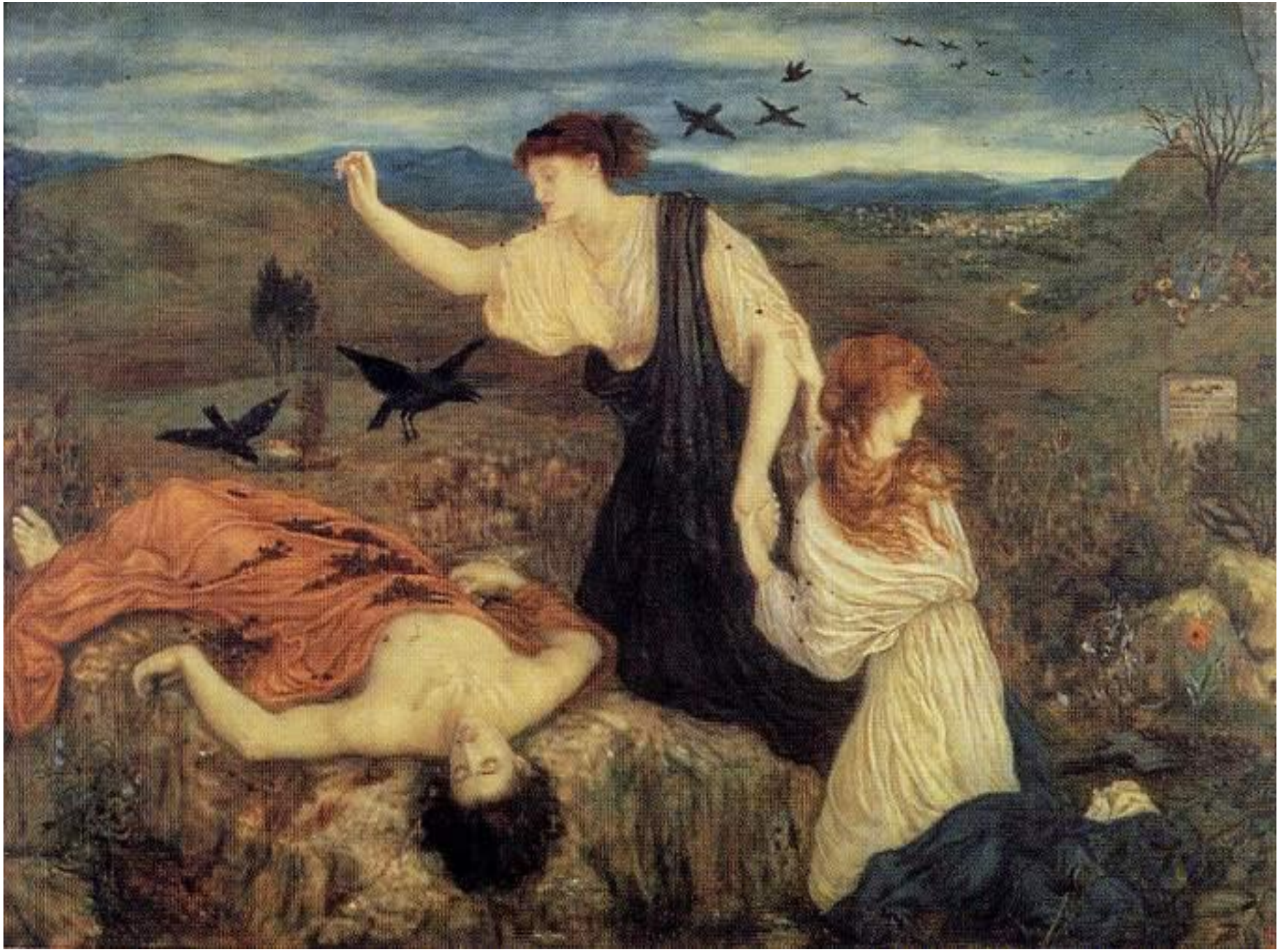

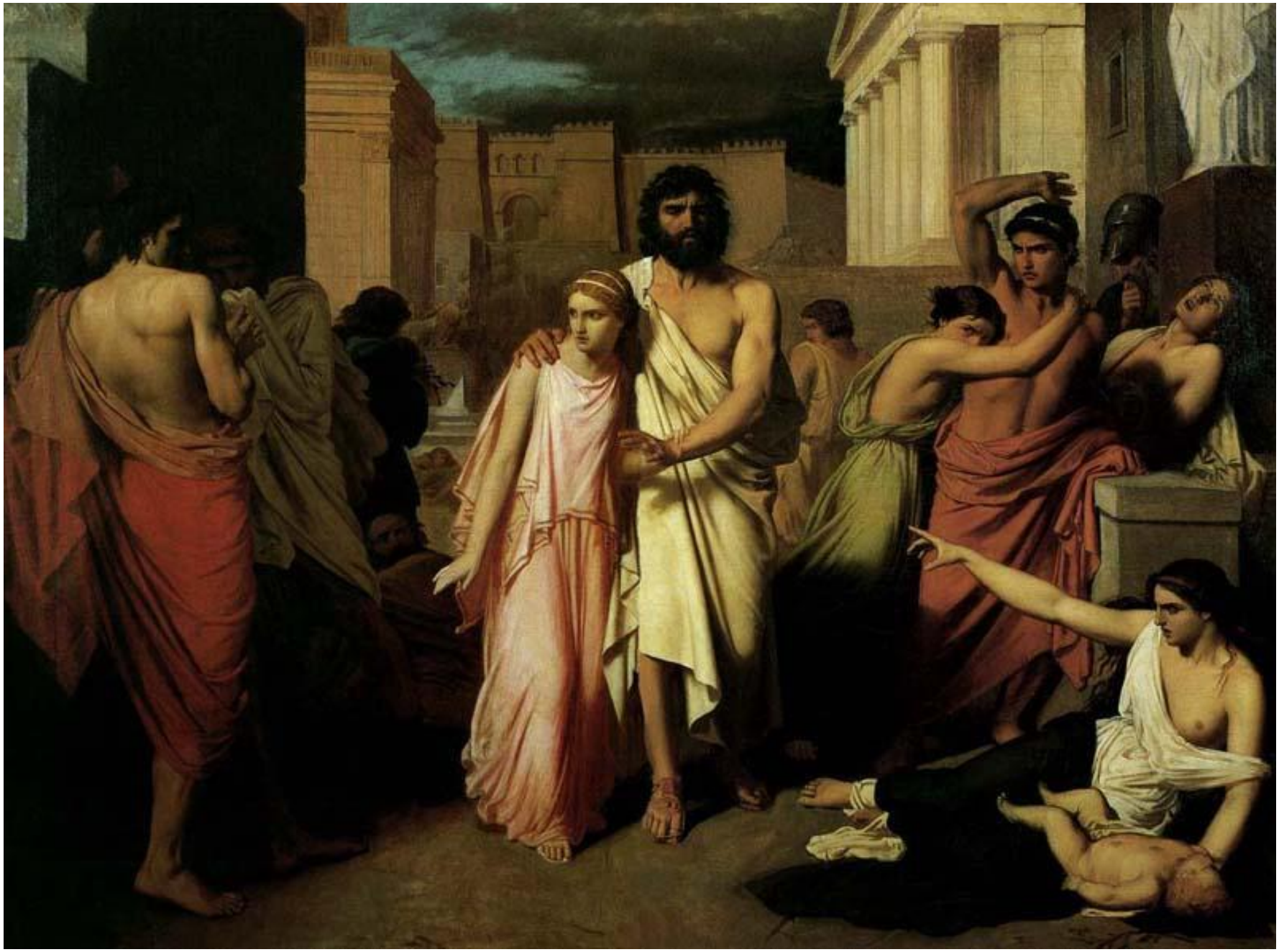

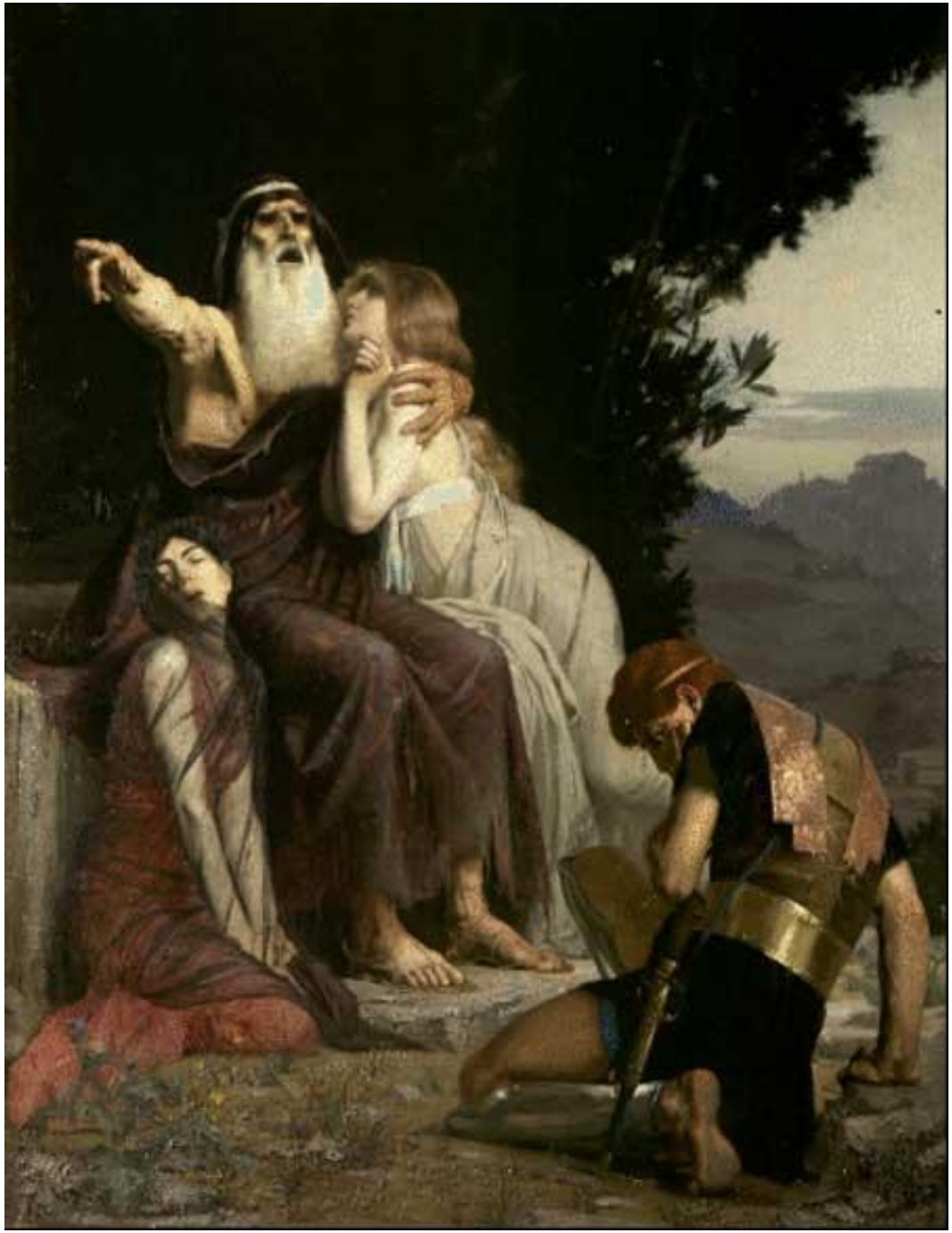

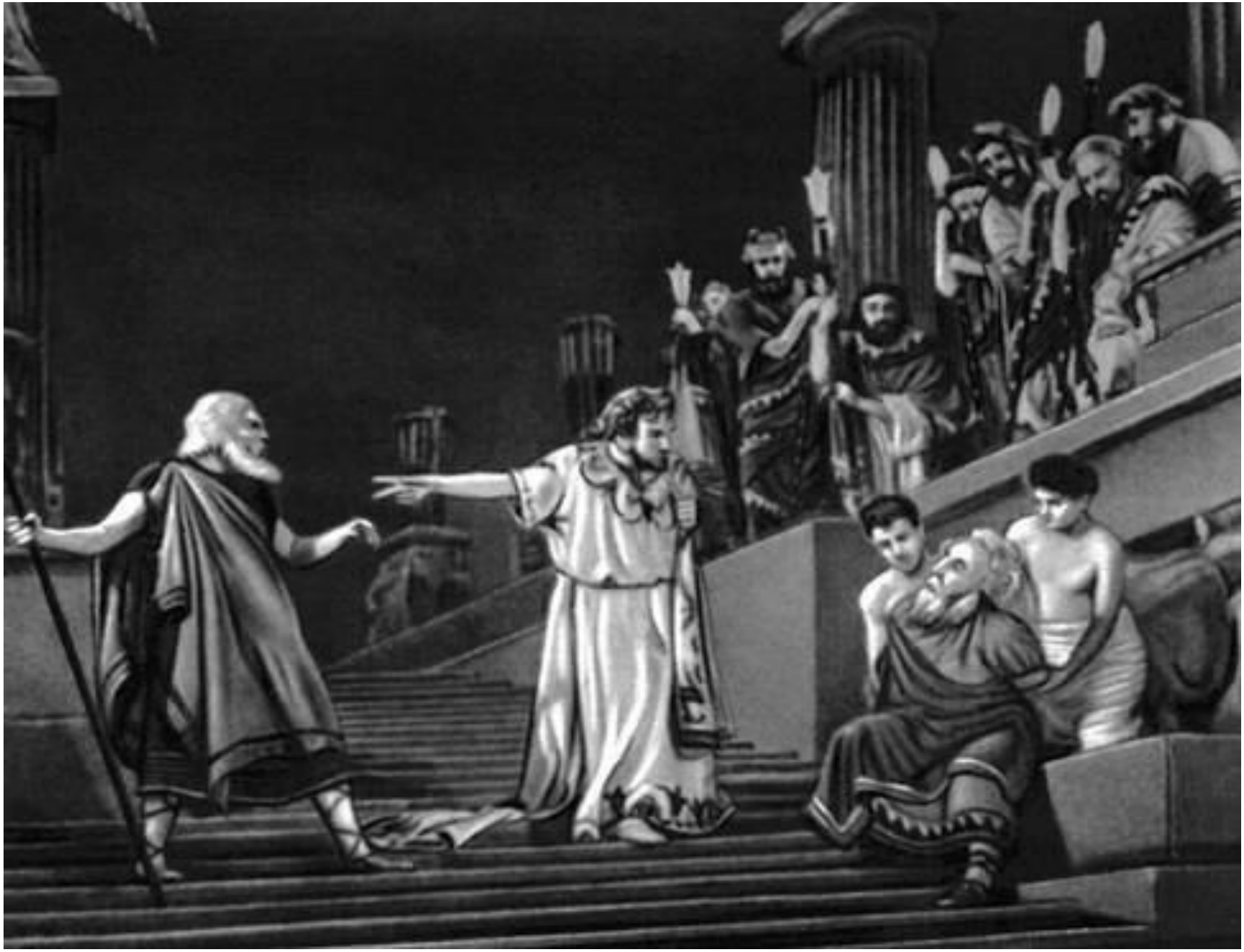

Театральные представления греки… Ваш вывод.

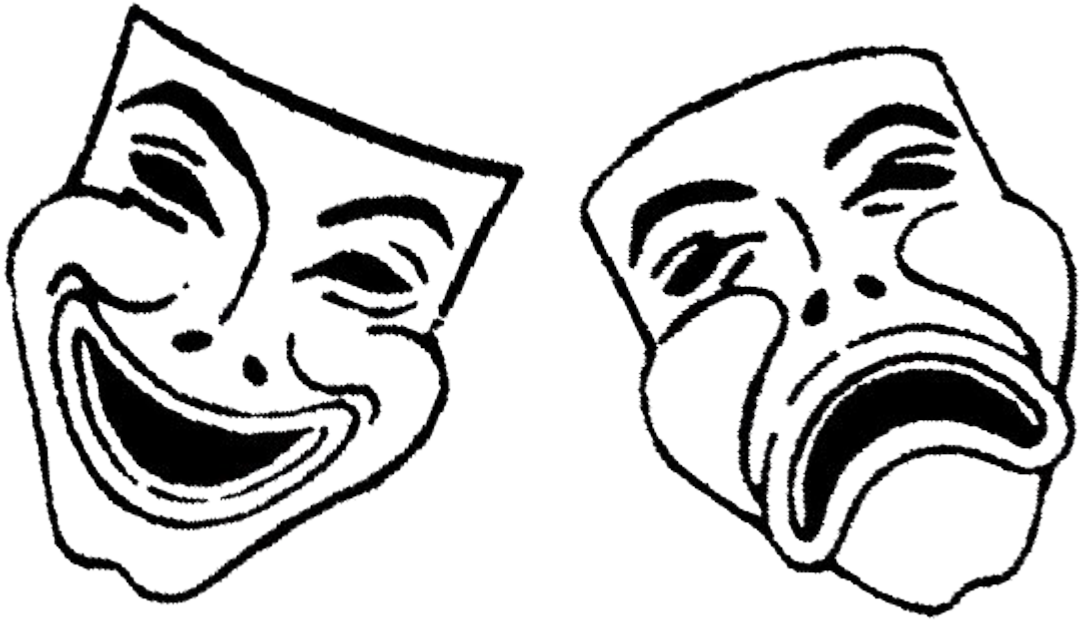

Вопросы для сравнения	Древнегреческий театр
Где происходят представления ?	
Как часто происходят представления?	
Сколько представлений давалось в один день ?	
Участники представлений	
Жанры пьес	
Как награждают актёров ?	
Занавес	

Что объединяет эти вопросы?

1. **Как назывался совет знати в Афинах?**

а) Ареопаг б) демос в) полис

2. **Как по гречески назывался простой народ?**

а) илоты б) архонты в) демос

3. **Девять правителей Афин, ежегодно избиравшихся жребием?**

а) стратеги б) архонты в) цари

4. **По законам Спарты илоты**

а) имели право выбирать правителя б) не имели такого права в) имели право быть судьёй

5. **Судьи в Афинах**

а) назначались б) выбирались по жребию

в) занимали должность пожизненно.

Афинская демократия при Перикле.

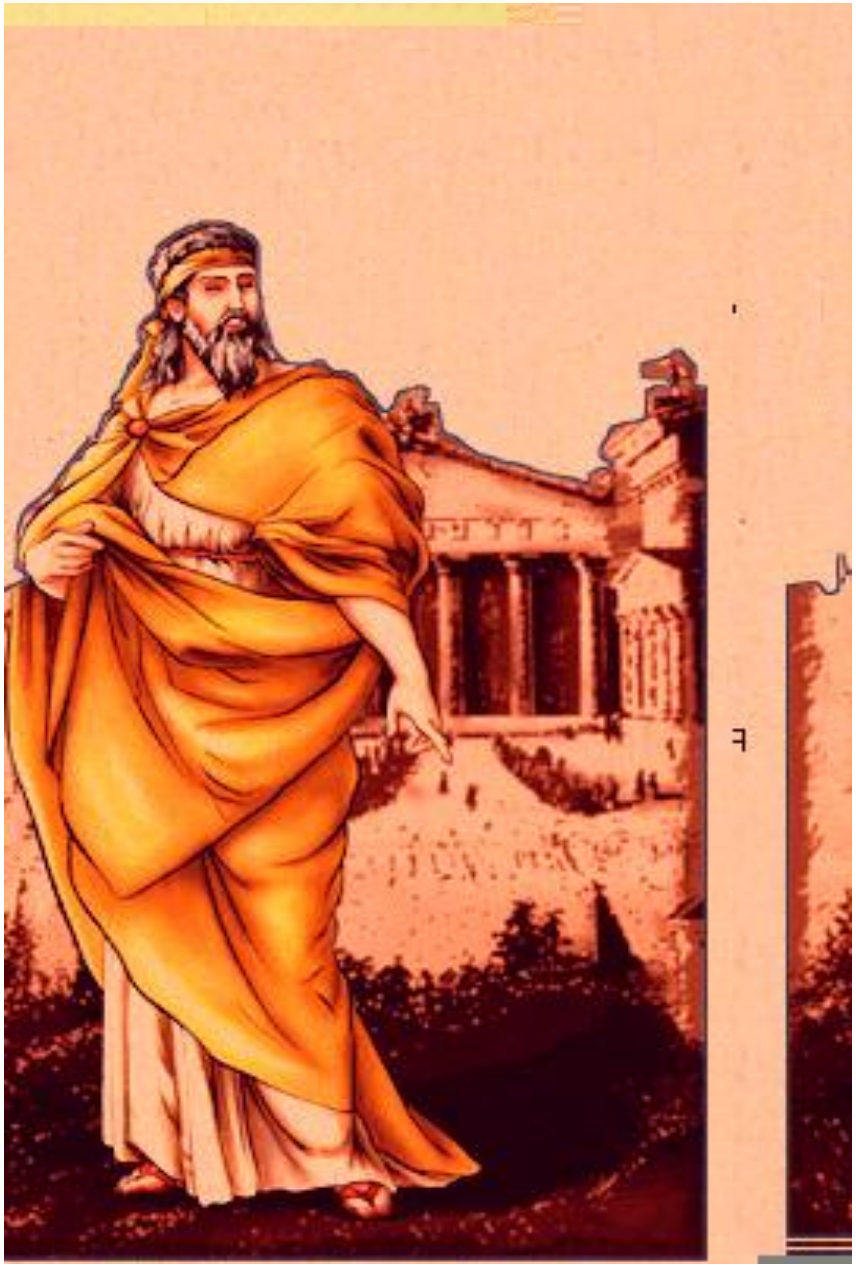

- Вспомните, что означает термин «демократия»?

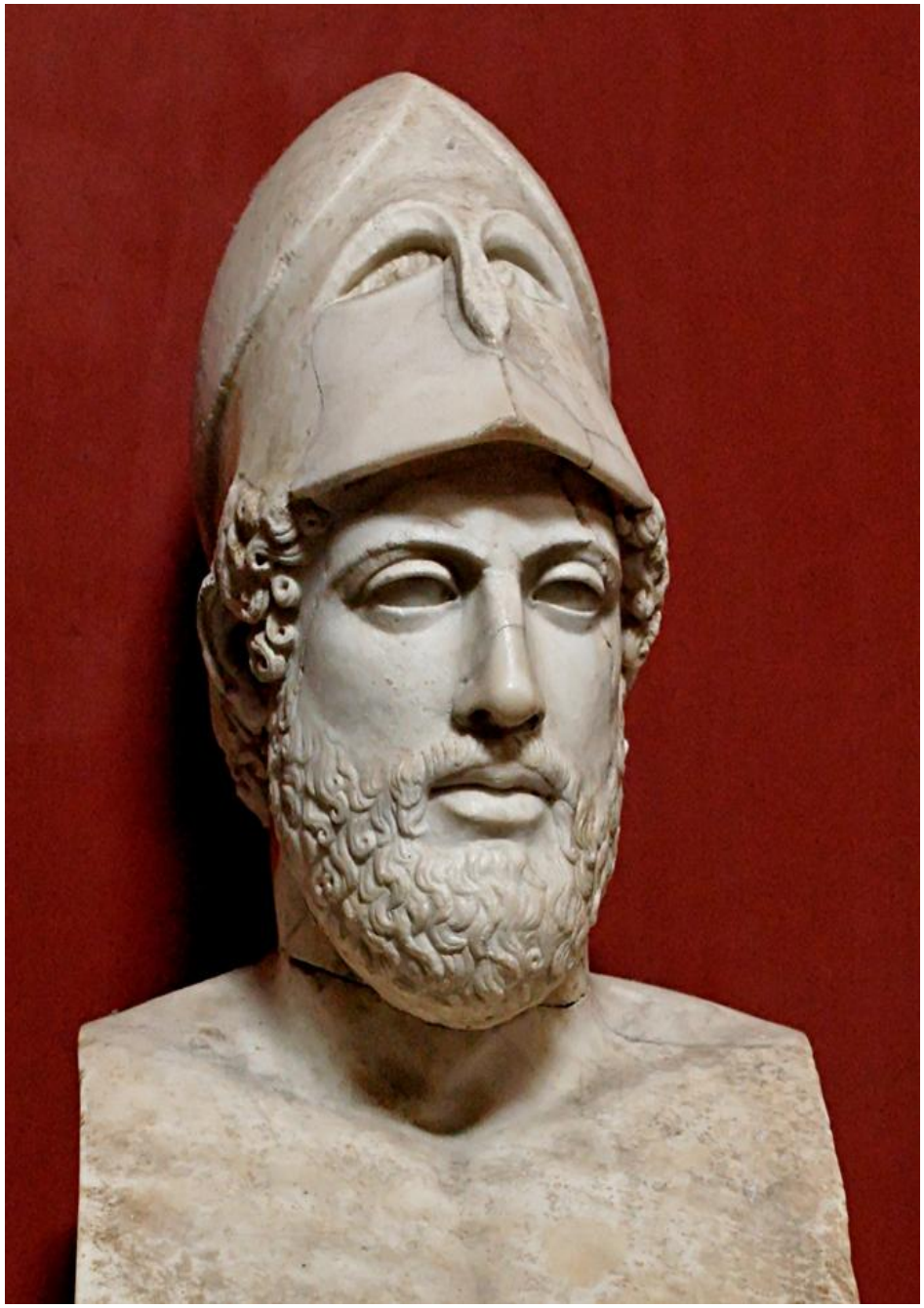

- Чем доказать, что в Греции была демократия?

- **Чем известен Перикл?**
- **До какого года Перикл был первым стратегом?**
- **Как выбирали стратегов? Почему?**

Народное собрание??? Почему?

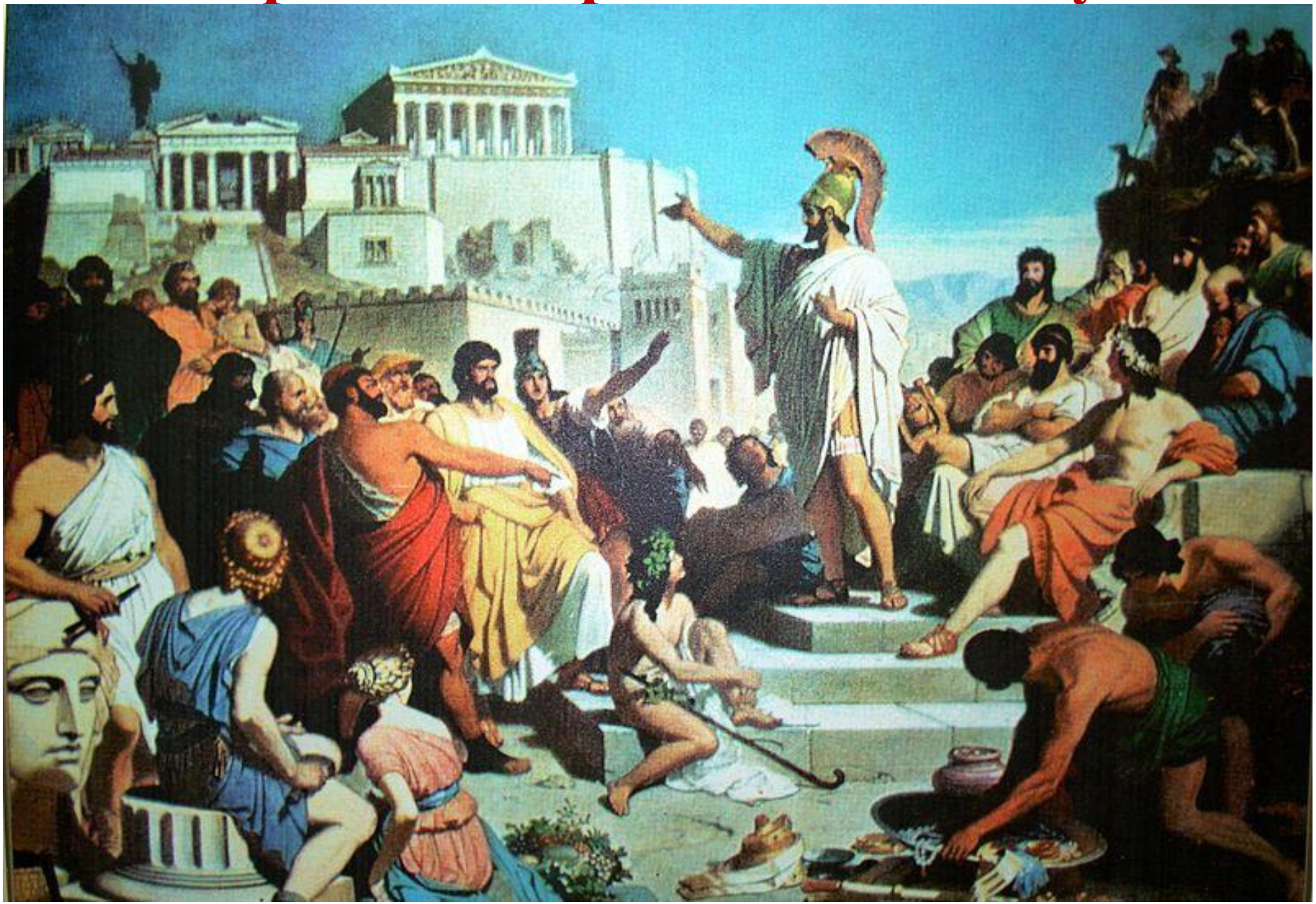

А это народное собрание? Докажите.

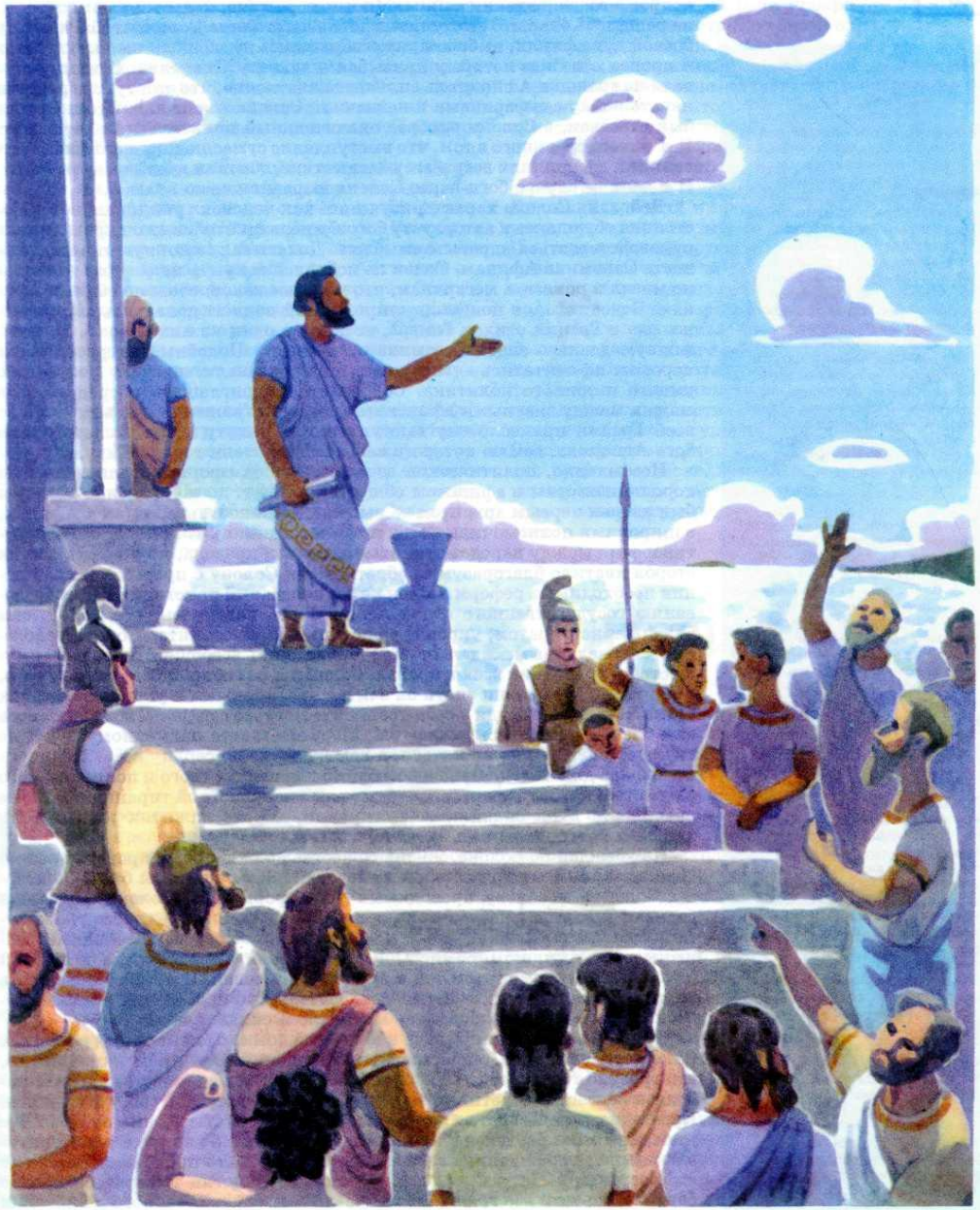

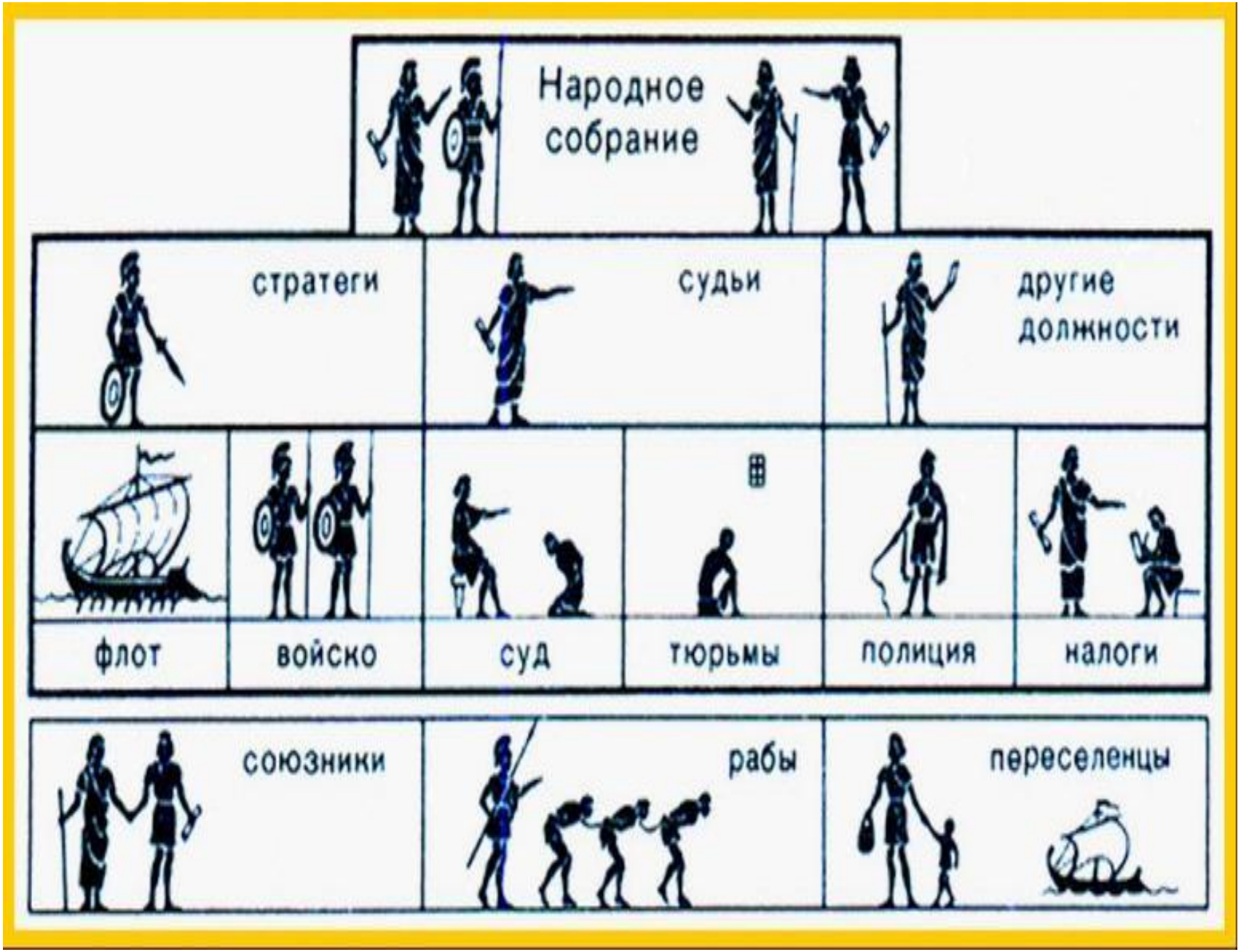
Народное собрание
стратеги
судьи
другие должности
флот
войско
суд
тюрьмы
полиция
налоги
союзники
рабы
переселенцы

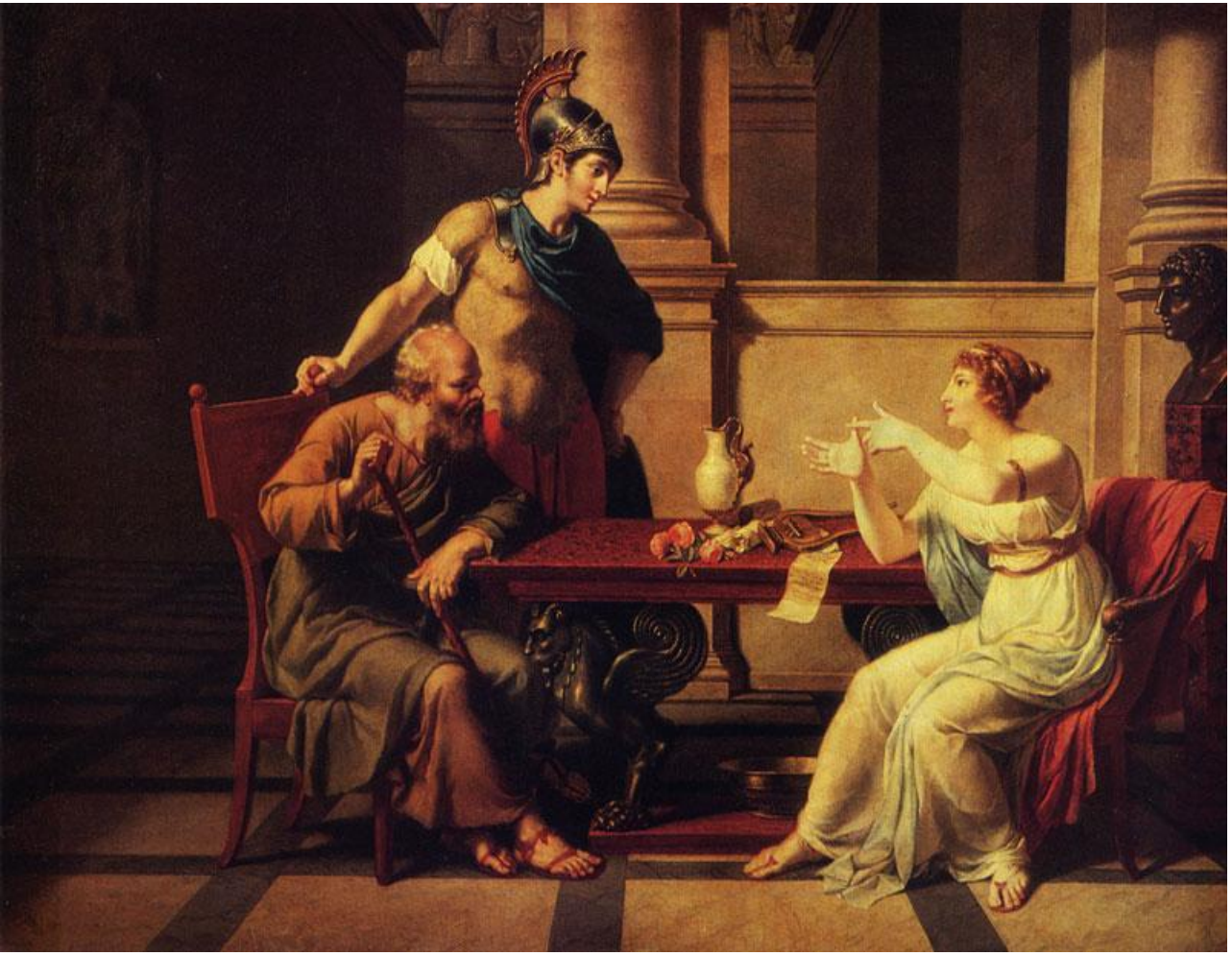

- **Объясните название 3 пункта параграфа. Знакомы ли нам имена друзей Перикла? Откуда?**

- 1. Составьте тестовые вопросы по теме.
- 2.

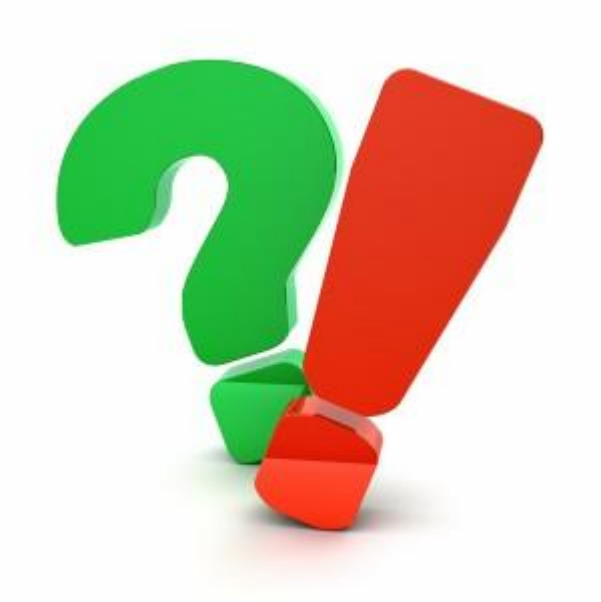

Составьте текст с ошибками по теме.

Вспомните даты.

500г до н.э. – начало греко-персидских войн

490г до н.э. – Марафонская битва

…. – битва при Фермопилах;

…. - битва в Саламинском проливе

….– битва при Платеях

448г до н.э. – окончание войн

Какая дата была раньше? На сколько лет?

Города Эллады подчиняются Македонии.

- **Продолжи текст.**
- **Ещё при жизни Перикла между греческими городами начались междоусобные войны…**

Почему Греция закрашена разными цветами?

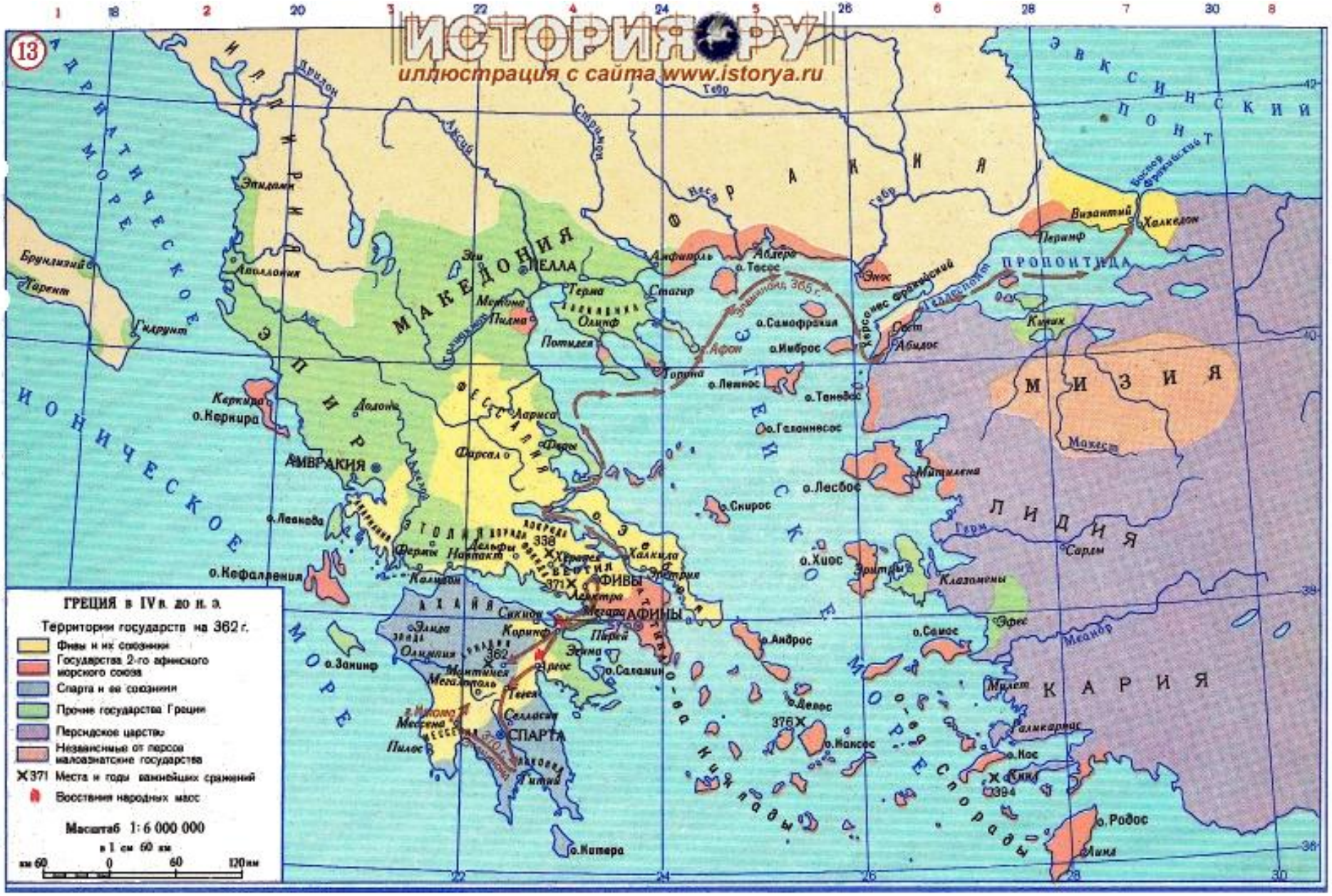
ИСТОРИЯ.РУ
иллюстрация с сайта www.istorya.ru
ГРЕЦИЯ в IV в. до н. э.
Территории государств на 362 г.
Фивы и их союзники
Государства 2-го афинского морского союза
Спарта и ее союзники
Прочие государства Греции
Персидское царство
Независимые от персов малоазиатские государства
371 Места и годы важнейших сражений
Восстания народных масс
Масштаб 1:6 000 000
в 1 см 60 км
АДРИАТИЧЕСКОЕ МОРЕ
ИОНИЧЕСКОЕ МОРЕ
ЭГЕЙСКОЕ МОРЕ
ЭВКСИН ПОНТ
ФРАКИЯ
МАКЕДОНИЯ
ЭПИР
ФЕССАЛИЯ
ФОКИДА
ЭТОЛИЯ
АХАЙЯ
ЭЛИДА
ЭВБЕЯ
ЛИДИЯ
КАРИЯ
ПРОПОНТИДА
МИЗИЯ
ПЕЛЛА
ФИВЫ
АФИНЫ
СПАРТА
АМВРАКИЯ
Коринф
Фермопилы
Мантинея
Леуктра
Херонея
Аполлония
Брундизий
Парент
Кларунт
Керкира
Додона
Ларисса
Фарсал
Фермы
Дельфы
Наупакт
Калидон
Элида
Олимпия
Мегалополь
Мессена
Пилос
Тегея
Селласия
Тиния
Эгина
Эпидамн
Пидна
Терма
Олинф
Потидея
Стагир
Амфиполь
Абдера
Фасос
Самофракия
Афон
Имброс
Лемнос
Тенедос
Геллеспонт
Херсонес фракийский
Сест
Абидос
Энос
Перинф
Византий
Халкедон
Босфор фракийский
Кизик
Митилена
Лесбос
Скирос
Хиос
Эритры
Клазомены
Сарды
Эфес
Самос
Андрос
Делос
Наксос
Милет
Галикарнас
Кос
Родос
Линд
Книд
Саламин
Эгина
Закинф
Кефалления
Кифера
Лаконика
Аргос
Эпидавр
Фивы
Дрилон
Аксий
Сарданы
Тебр
Несс
Гебр
Эвр
Герм
Меандр
Мелас
Пенея
Сперхей
Аполлоний
Ахелой
Пиния
Ксанф
Эвфрат
Тигр
Нил
Сиверский Понт
Ионическое море
Эгейское море
Средиземное море
Черное море
Мраморное море
Красное море
Персидский залив
Аравийское море
Сражения, 365 г.
Сражения, 338 г.
Сражения, 362 г.
Сражения, 371 г.
Сражения, 394 г.
Сражения, 376 г.
Сражения, 371 г.
Сражения, 338 г.
Сражения, 362

Возвышение Македонии при царе Филиппе.

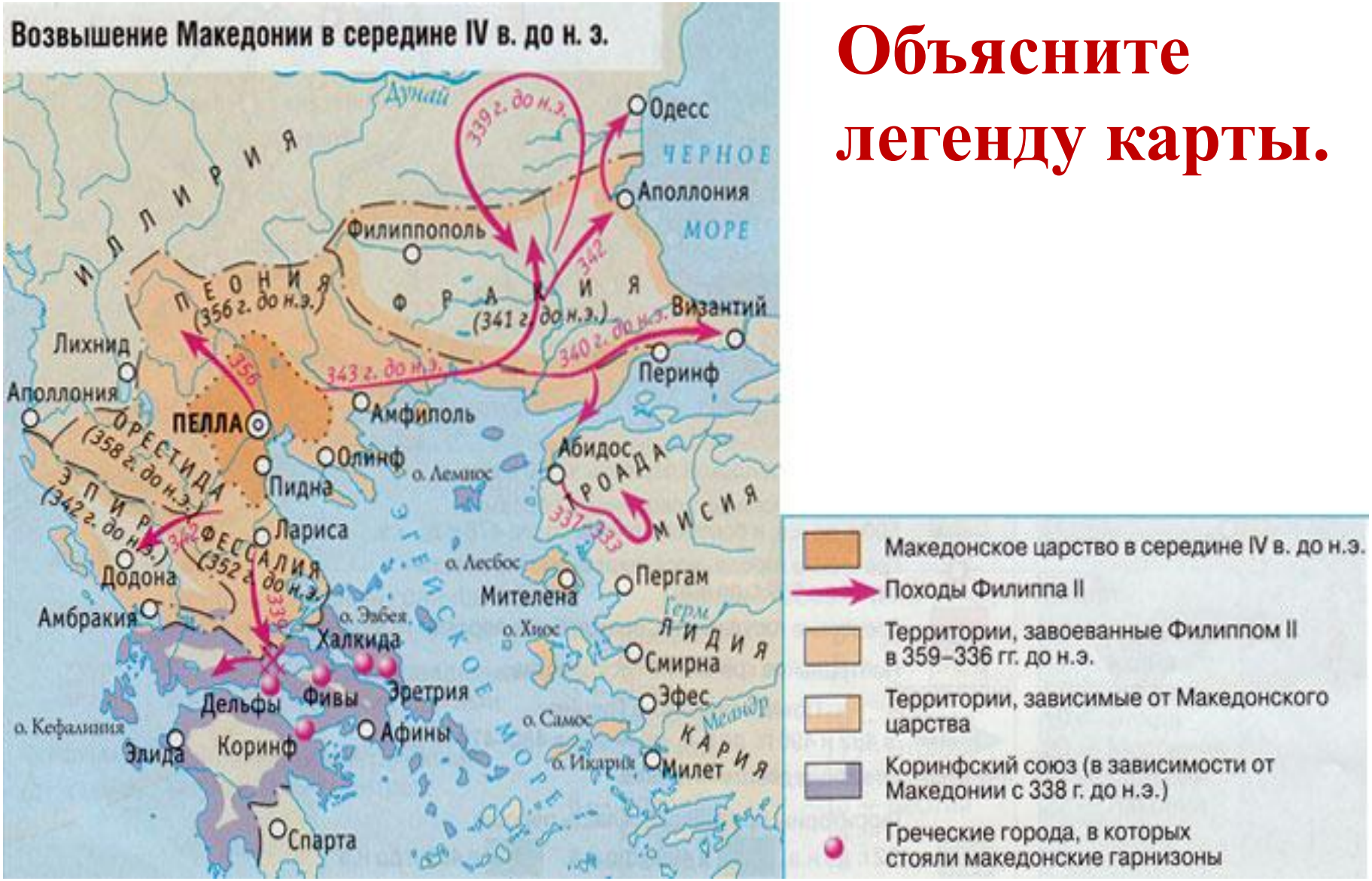

Объясните легенду карты.

Причины побед Филиппа?

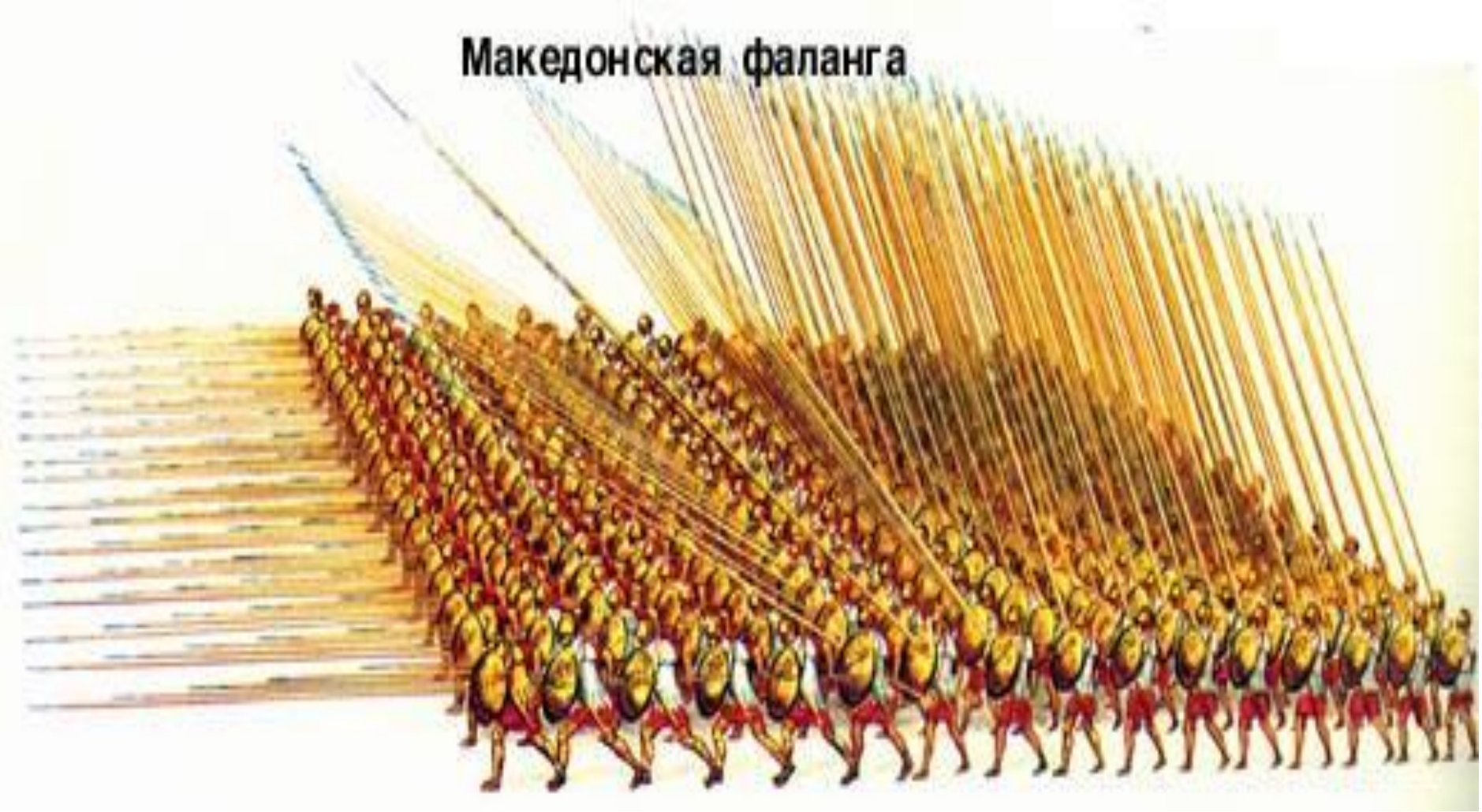

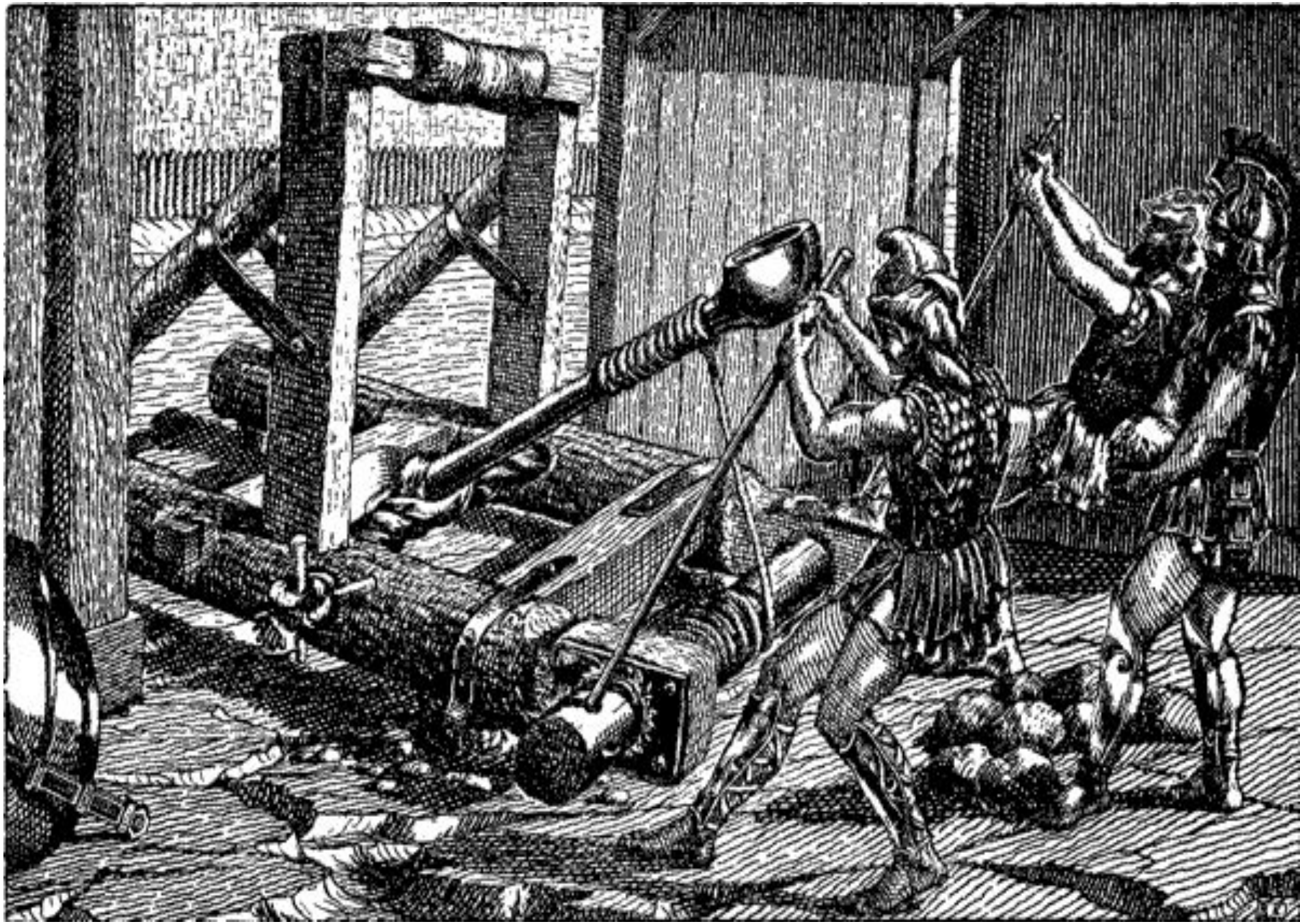

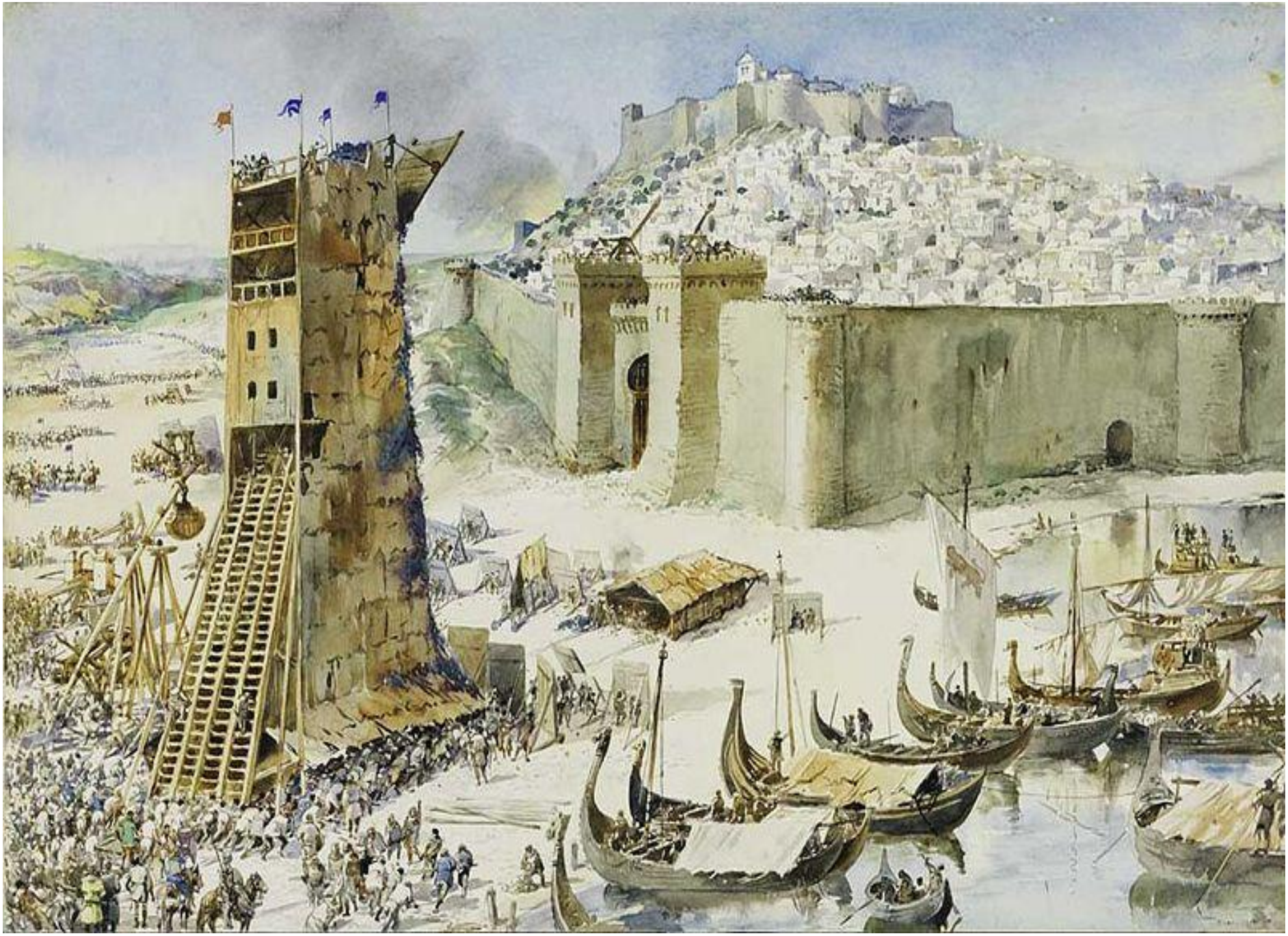

Сравните греческую и македонскую армии

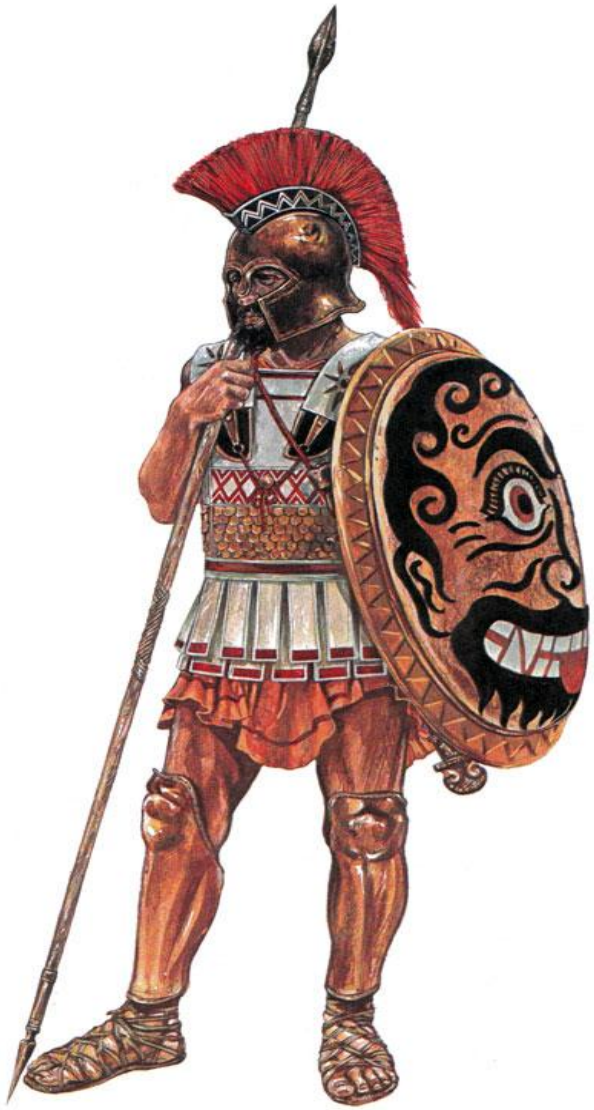

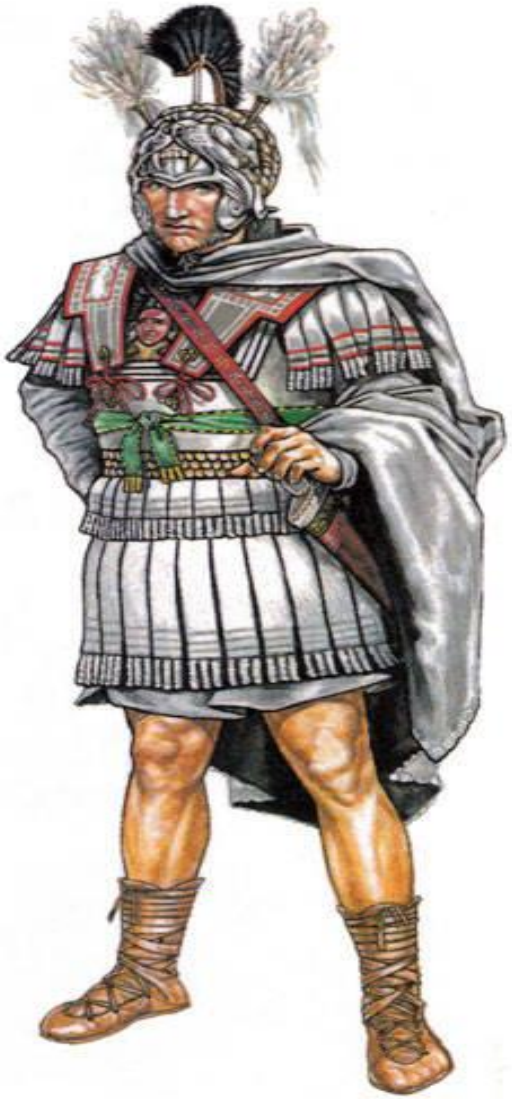

Сравните греческую и македонскую армии.

- В фаланге было от 6 до 9 рядов
- Копья были длинной до 2 м.
- Греческая конница была лёгкой по вооружению и незначительной по своим размерам

- В фаланге от 16 и более рядов.
- Копья были неодинаковой длины: у первого ряда короткие, у второго длиннее, у третьего длиннее, чем у второго...
- Конница была тяжёлой и огромной.
- Имели метательные орудия, с помощью которых бросали камни, брёвна и большие стрелы, осадные башни.

Завоевание Греции.

Кто в Греции был против царя Филиппа?

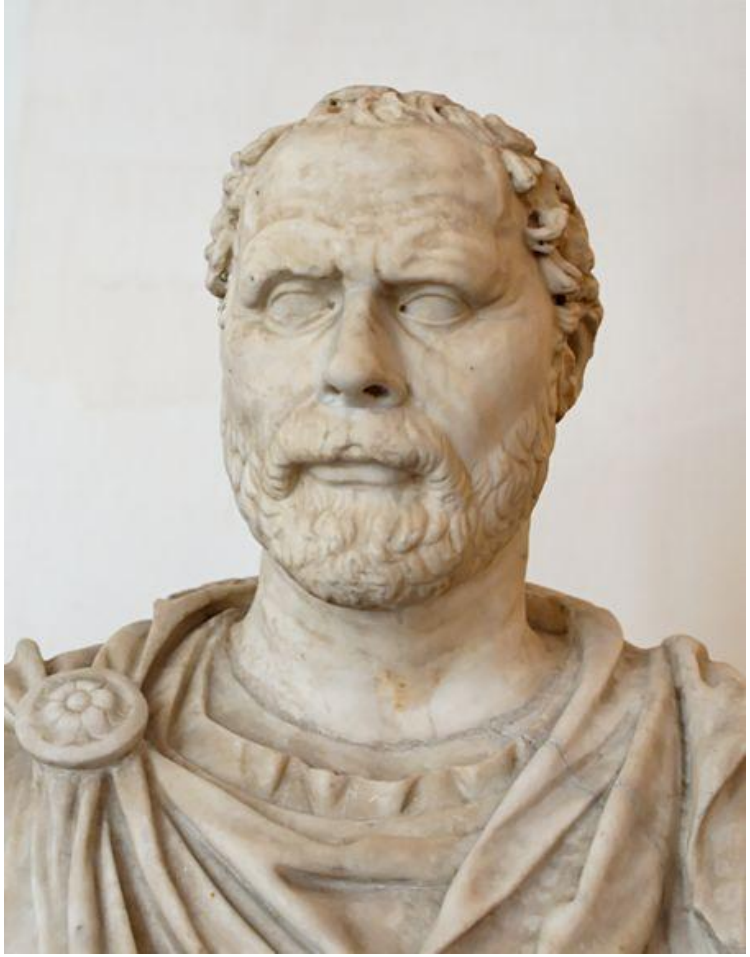

Кто призывал подчиниться Филиппу и почему?

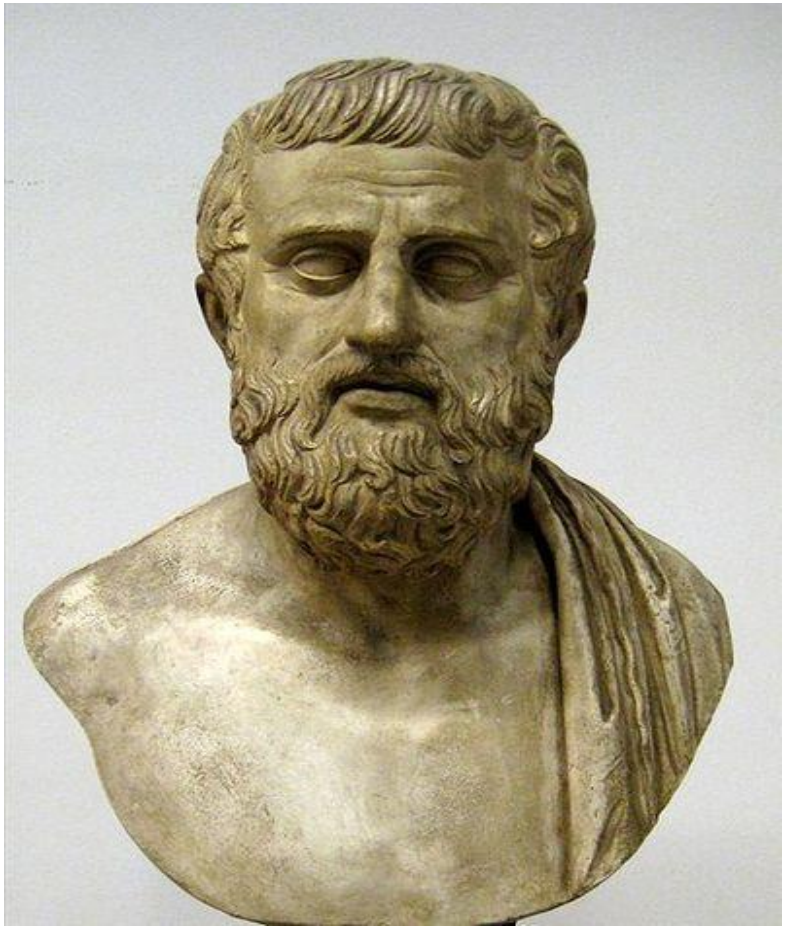

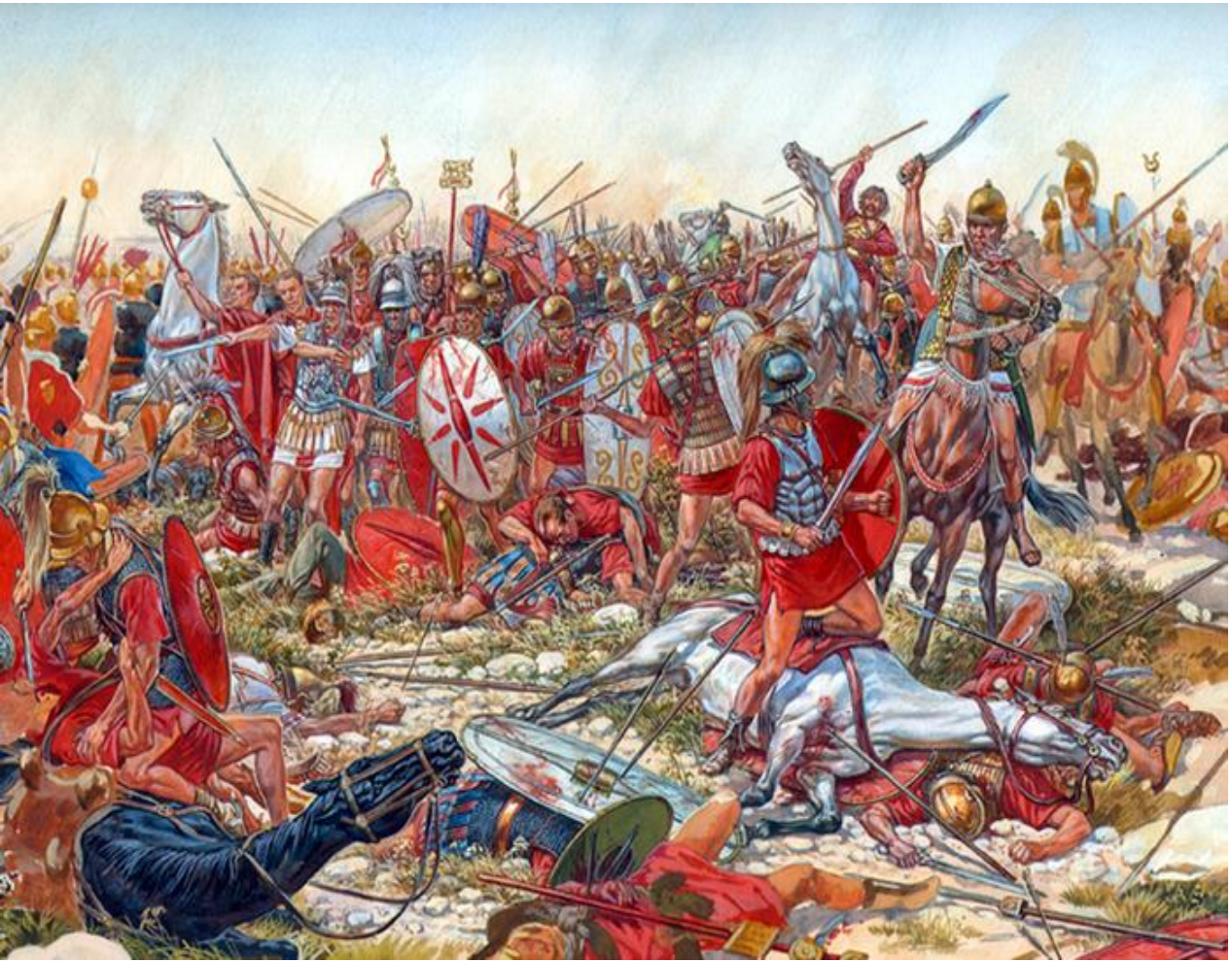

- **Назовите год поражения Греции.**
- **Почему же греки проиграли?**

Приход к власти Александра.

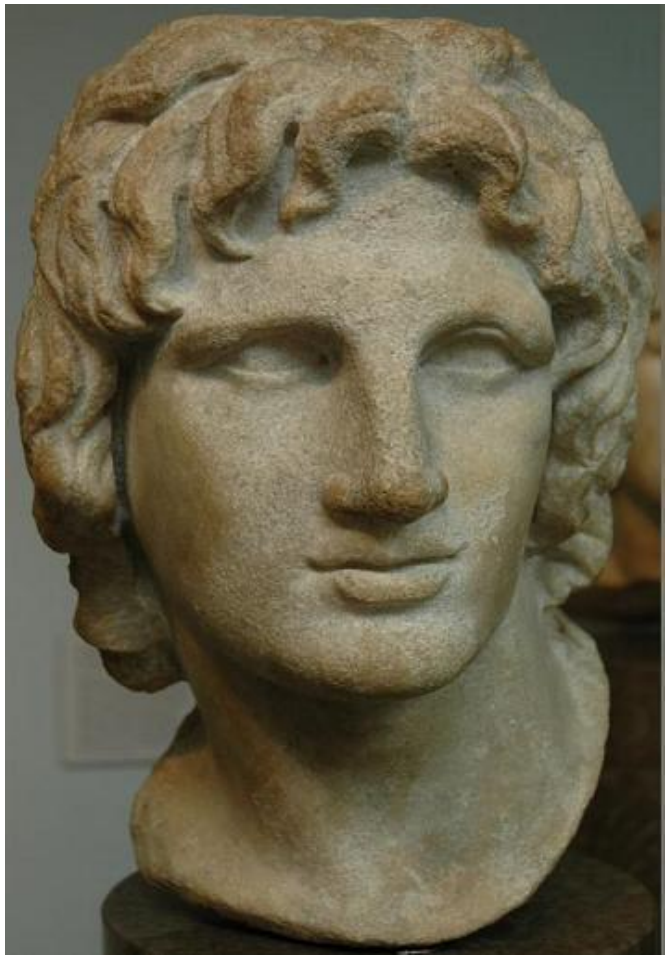

- Что случилось с Филиппом после победы? Найдите ответ на с. 199.
- Что решает новый царь?

ВОЗВЫШЕНИЕ МАКЕДОНИИ В 359 - 334 ГОДАХ ДО Н.Э.

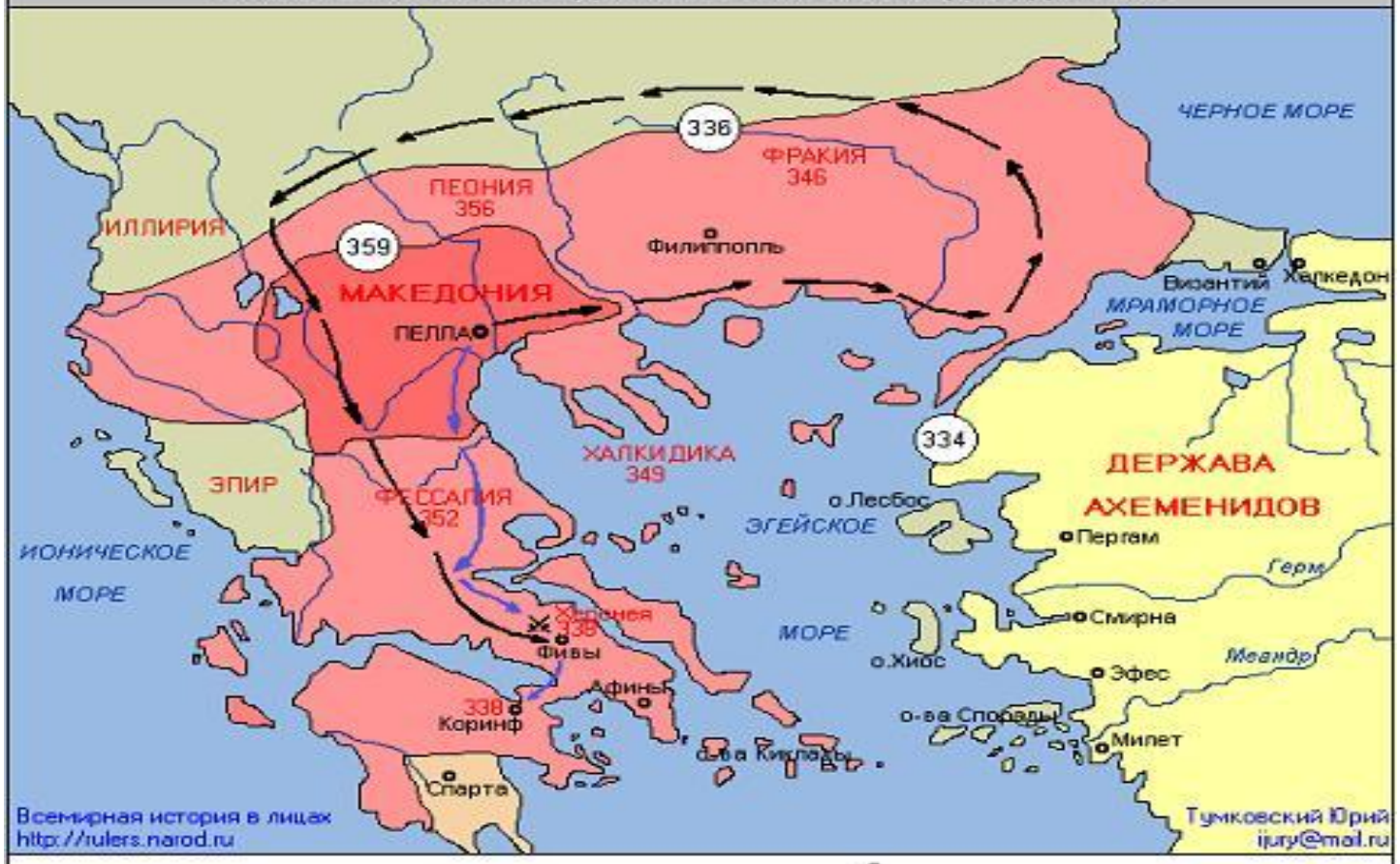

ПЕОНИЯ 356 — Названия областей Балканского п-ва и даты их подчинения Македонии

Границы государств

359 — Македония к началу царствования Филиппа II Македонского

336 — Македония к концу царствования Филиппа II Македонского

334 — Держава Ахеменидов к 334 г. до н.э.

Территория греческих государств, входивших в Коринфский союз

Греческие государства, сохранившие свою независимость после битвы при Херонее

Союзники Александра Македонского к 334 г. до н.э.

ПЕЛЛА — Столица Македонии

Спарта — Прочие города

Поход Филиппа II В Среднюю Грецию

Херонея 338 — Разгром Филиппом объединенного афино-фиванского войска в битве при Херонее

338 — Провозглашение Филиппа II гегемоном Греции на общегреческом конгрессе в Коринфе

Поход Александра Македонского во Фракию, в Иллирию и Беотию (против восставших Фив)

Поход Александра на Восток. Проследите путь Александра. Сколько лет длился поход?

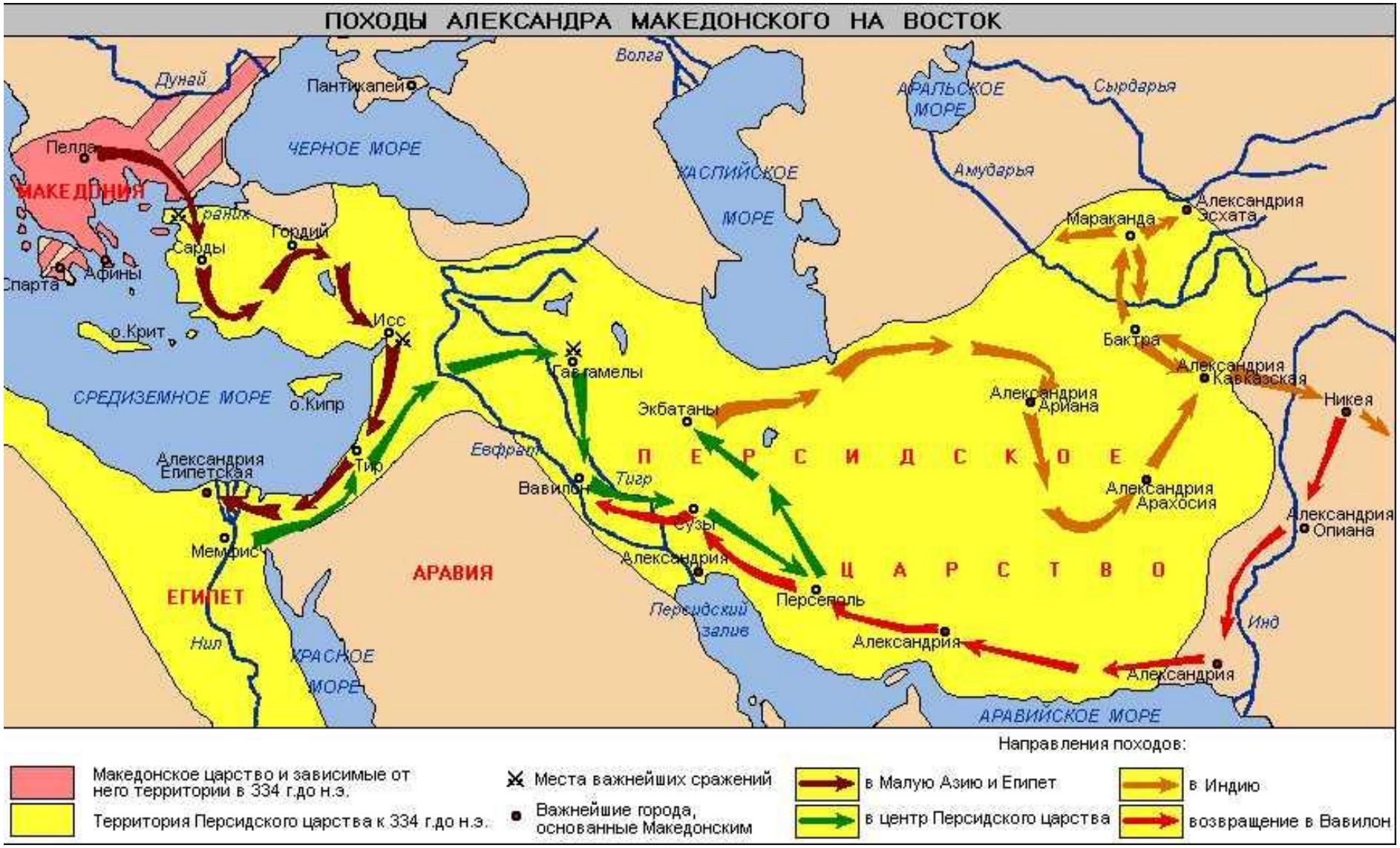

Заполните таблицу.

Событие, сражение	год	итог

Сравните силы сторон.

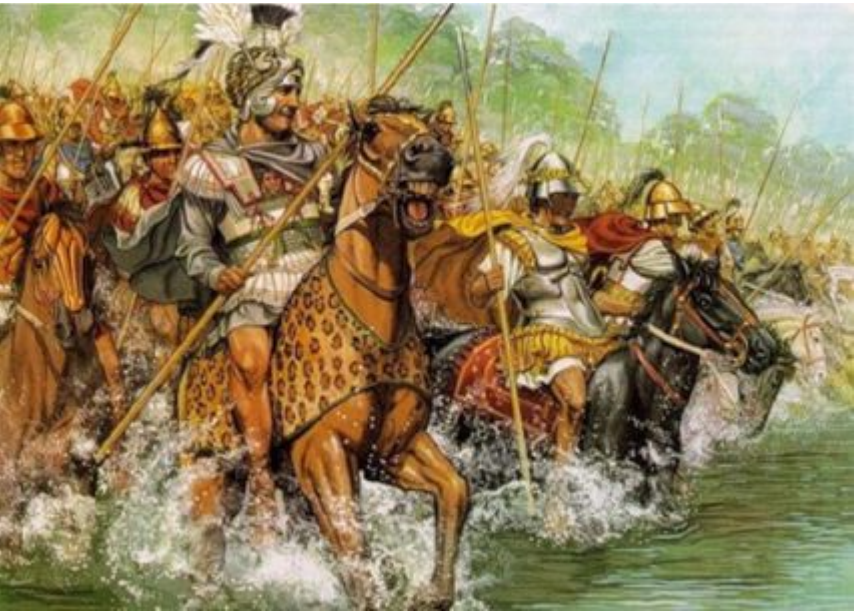

Битва на реке Граник	
Дата	май 334 до н. э.
Место	река Граник,

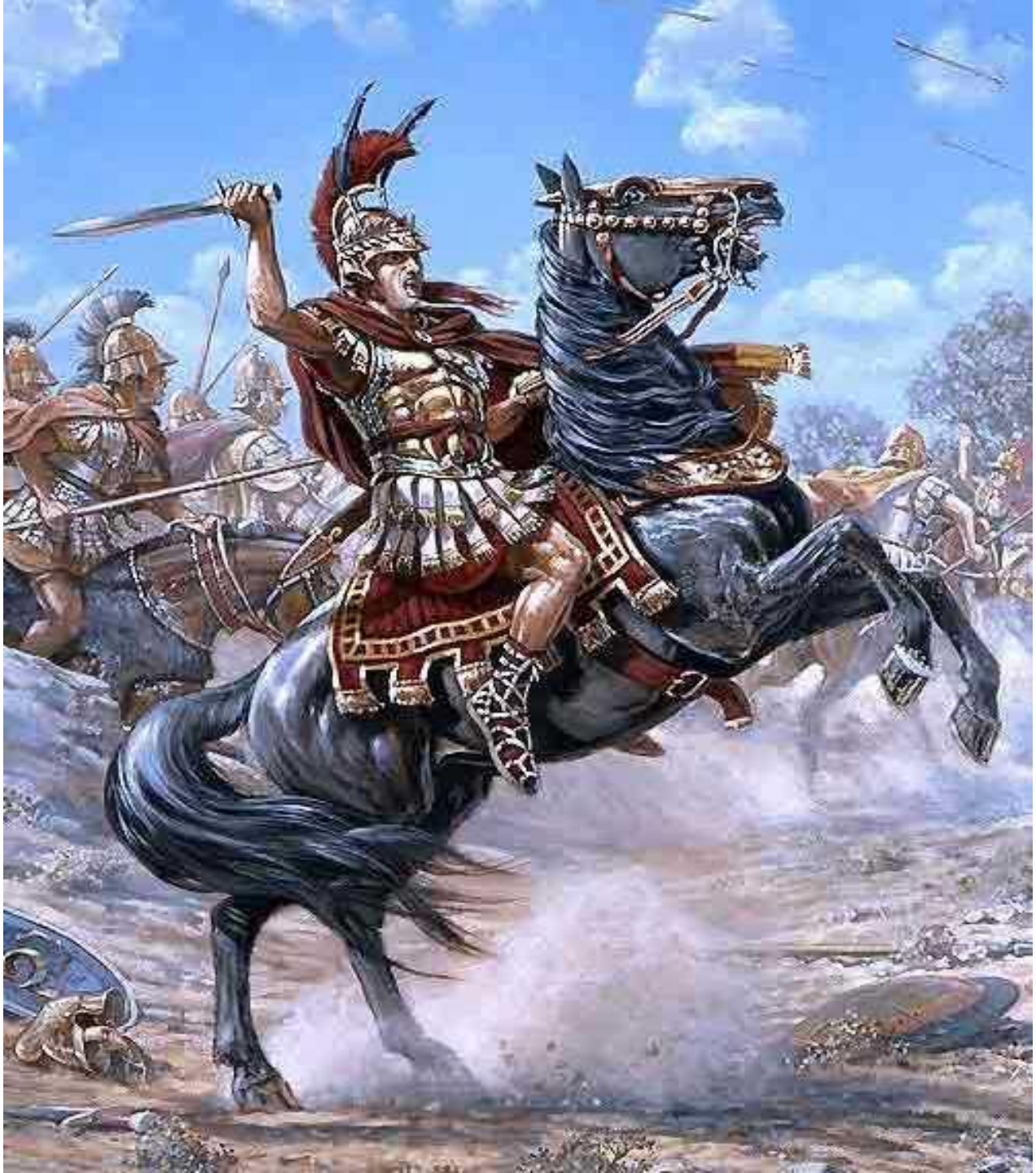

Стороны	
Македония	Персия
Силы сторон	
30-35 тыс. пехоты, 4500 конных	20 тыс. пехоты, 20 тыс. конных
Потери	
30 пеших, 120 конных	10 тыс. пеших, 1 тыс. конных

Битва при Иссе

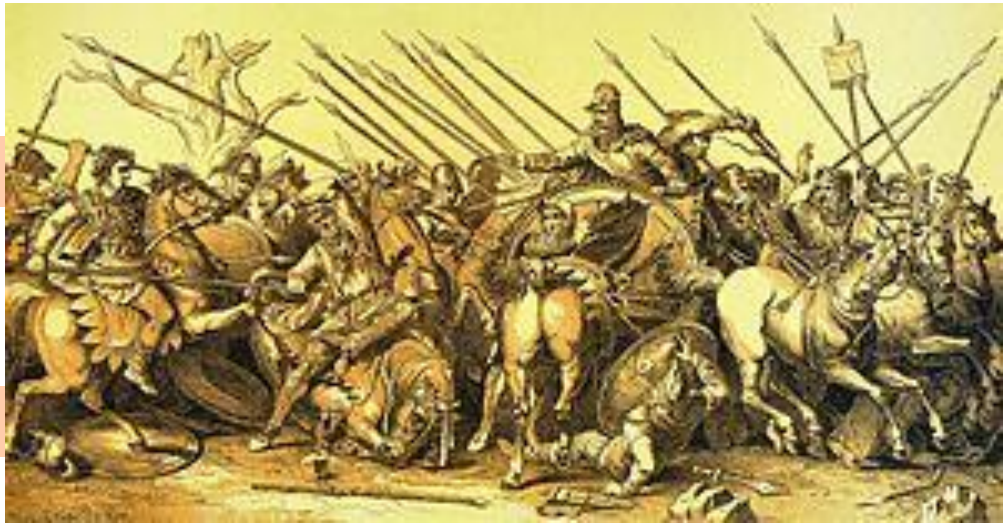

Дата	ноябрь 333 до н. э.
Место	г. Исс, Киликия

Стороны	
Македония	Персия
Командующие	
Александр Македонский	царь Дарий III
Силы сторон	
35 тыс. пехоты, 5 тыс. конных	около 100 тыс.
Потери	
300 пеших,	неизвестно

Дарий III

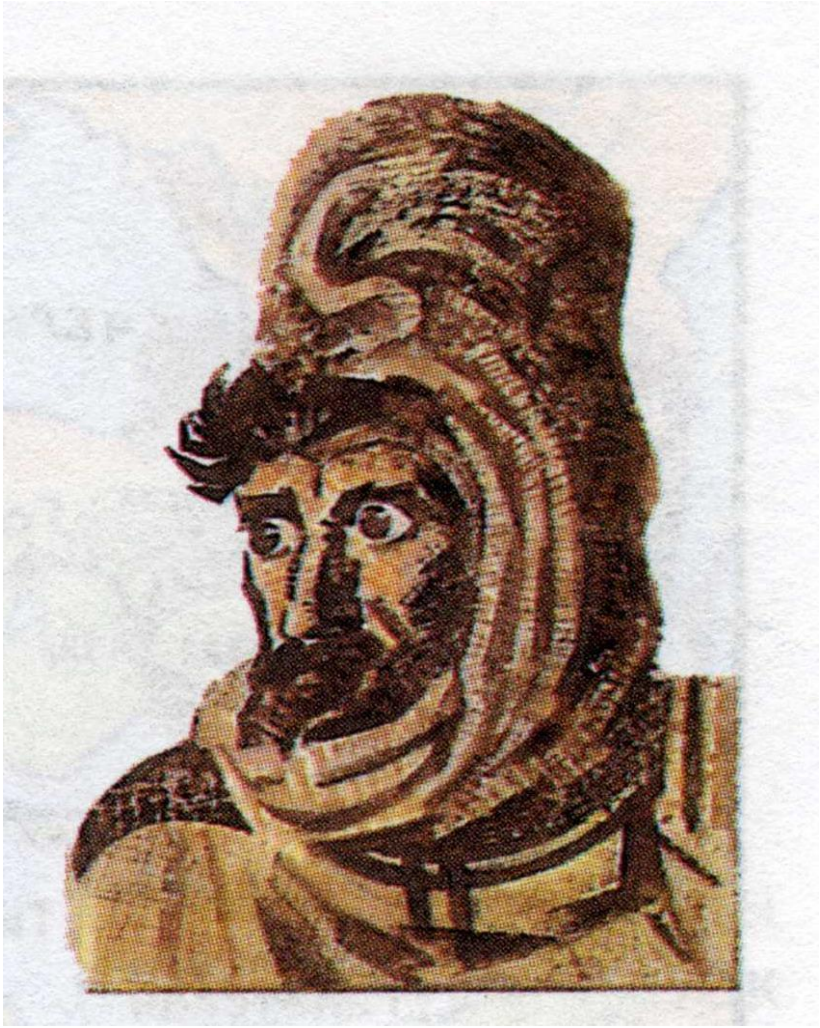

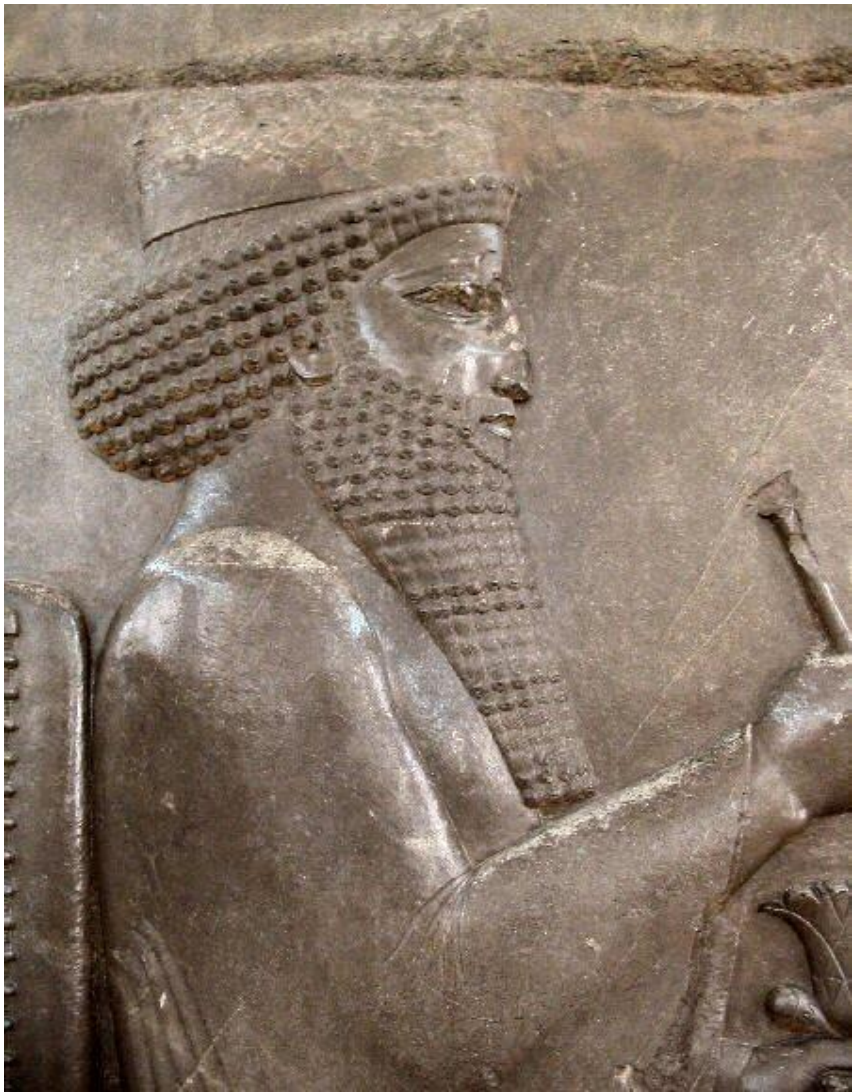

Александр преследует Дария III

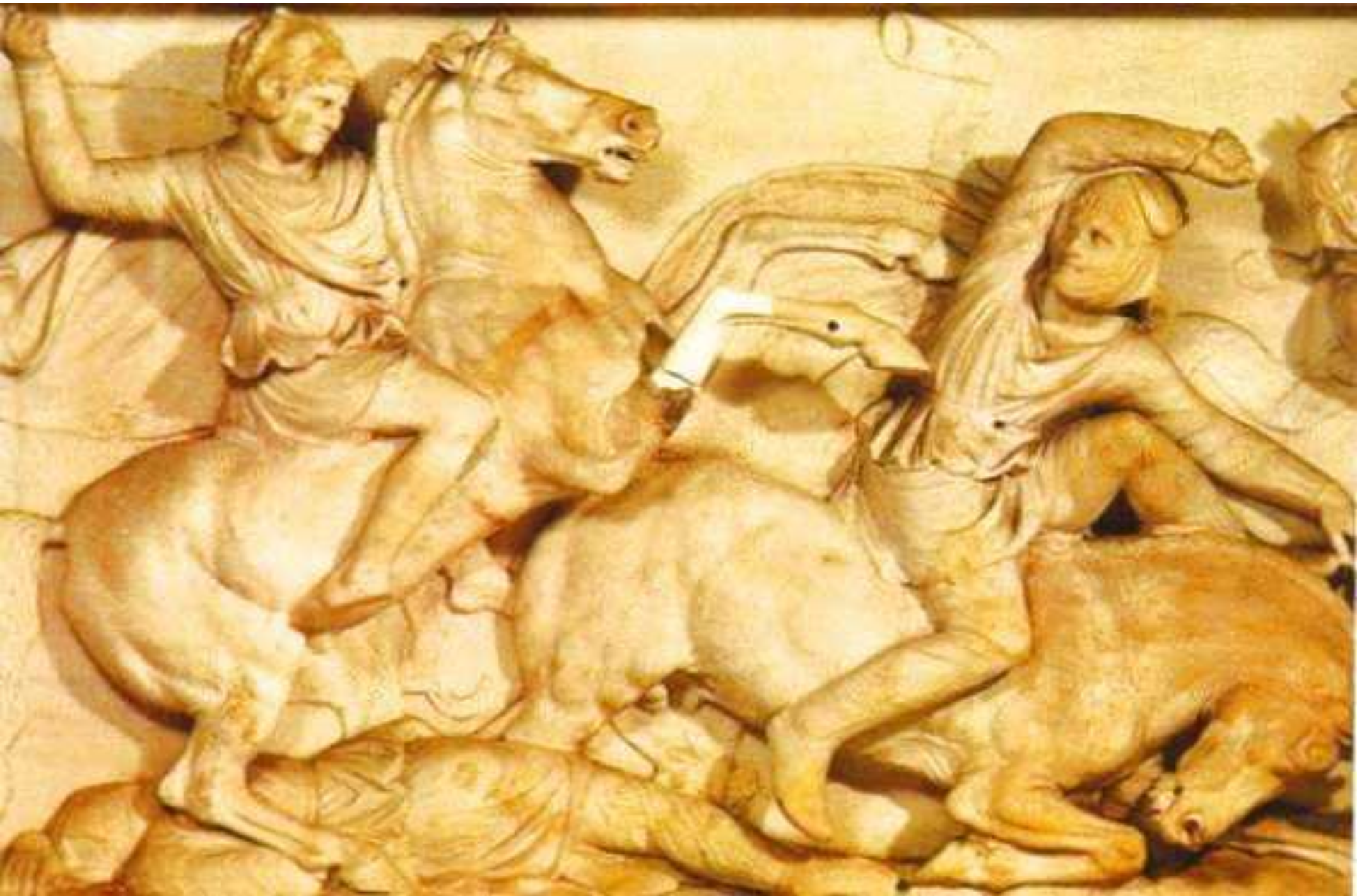

О каком городе идёт речь?

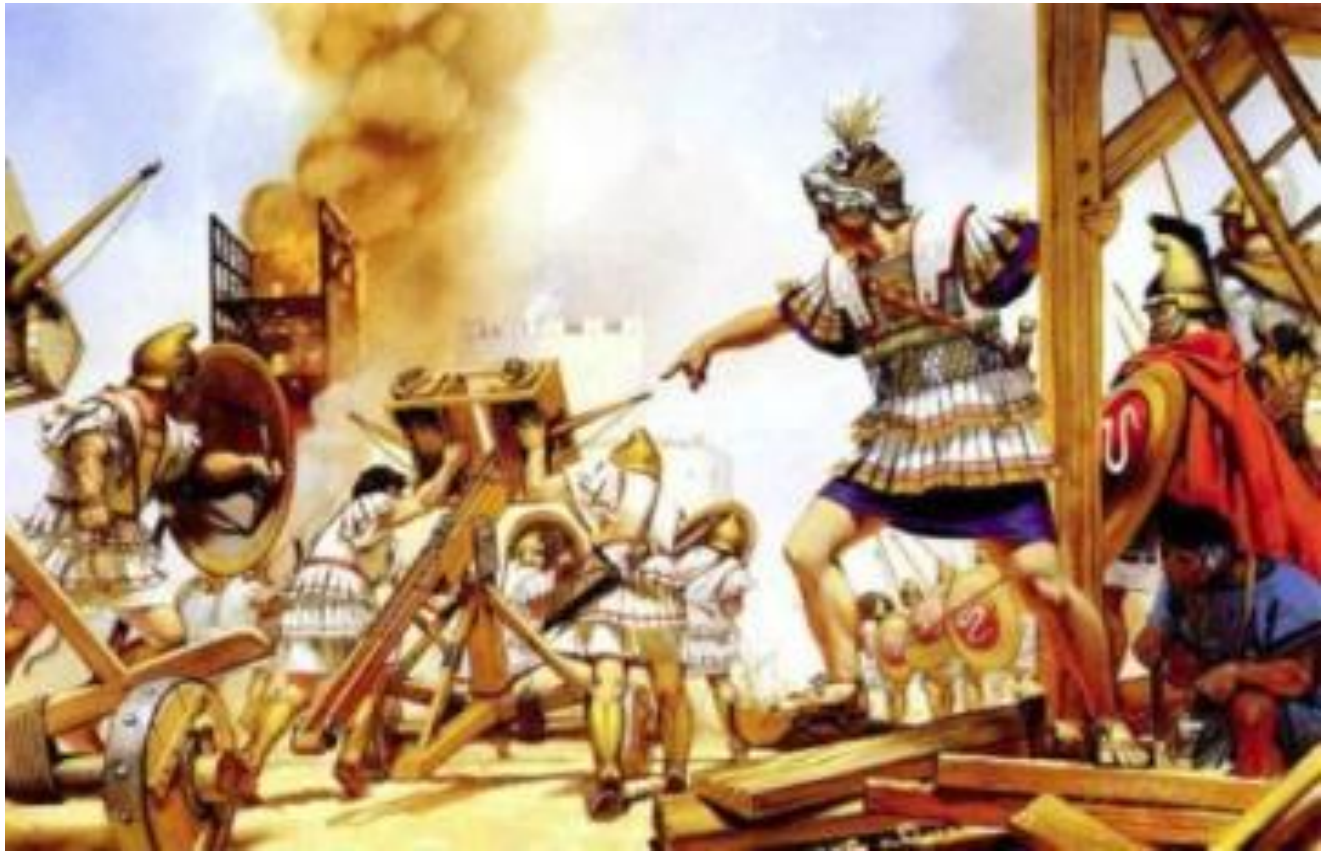

Семь месяцев Александр осаждал город. Город взяли штурмом, разграбили , тысячи его защитников были казнены и проданы в рабство.

Дальнейшая цель Александра?

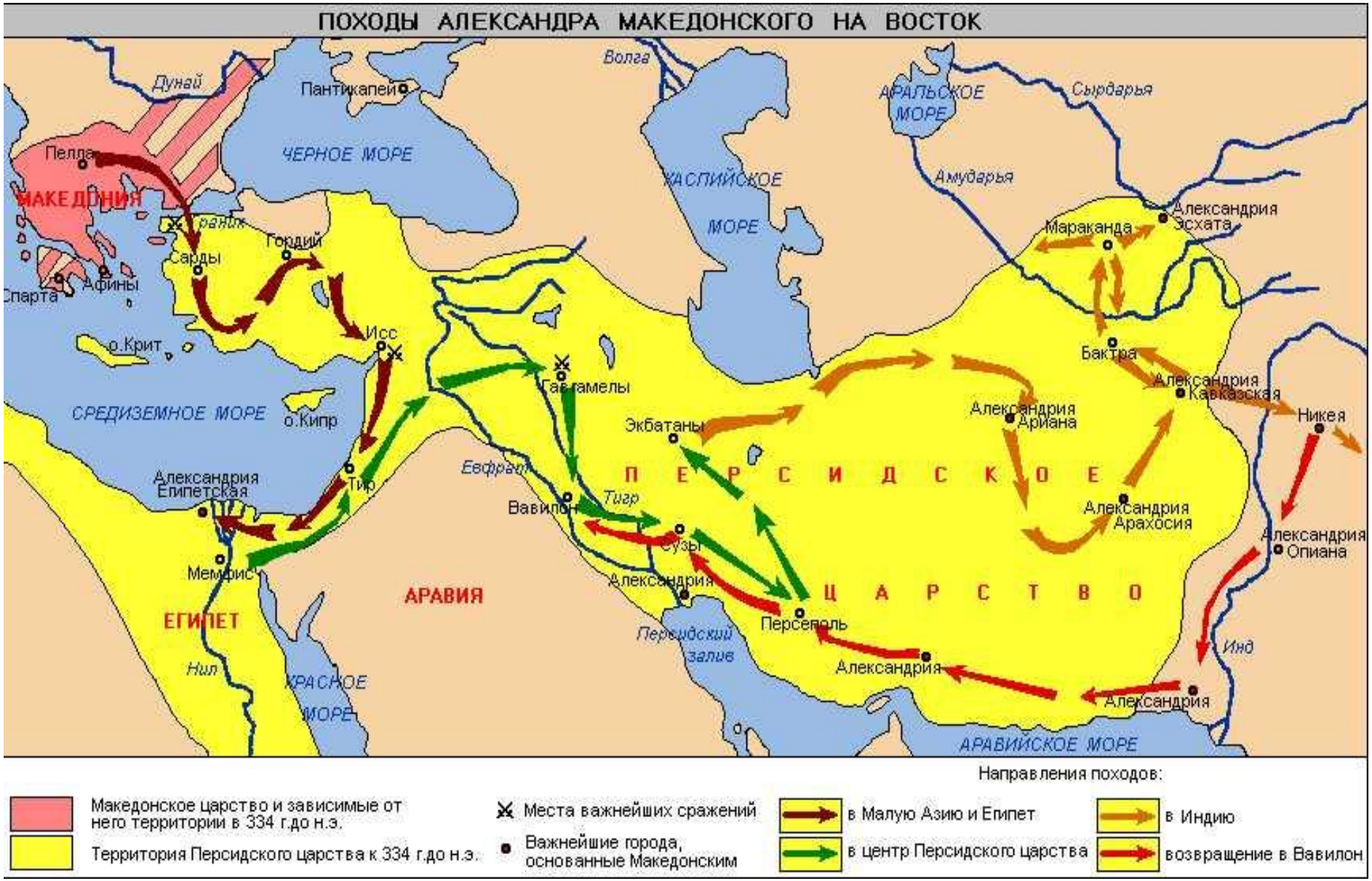

Александр в Египте. Какую память о себе он оставил?

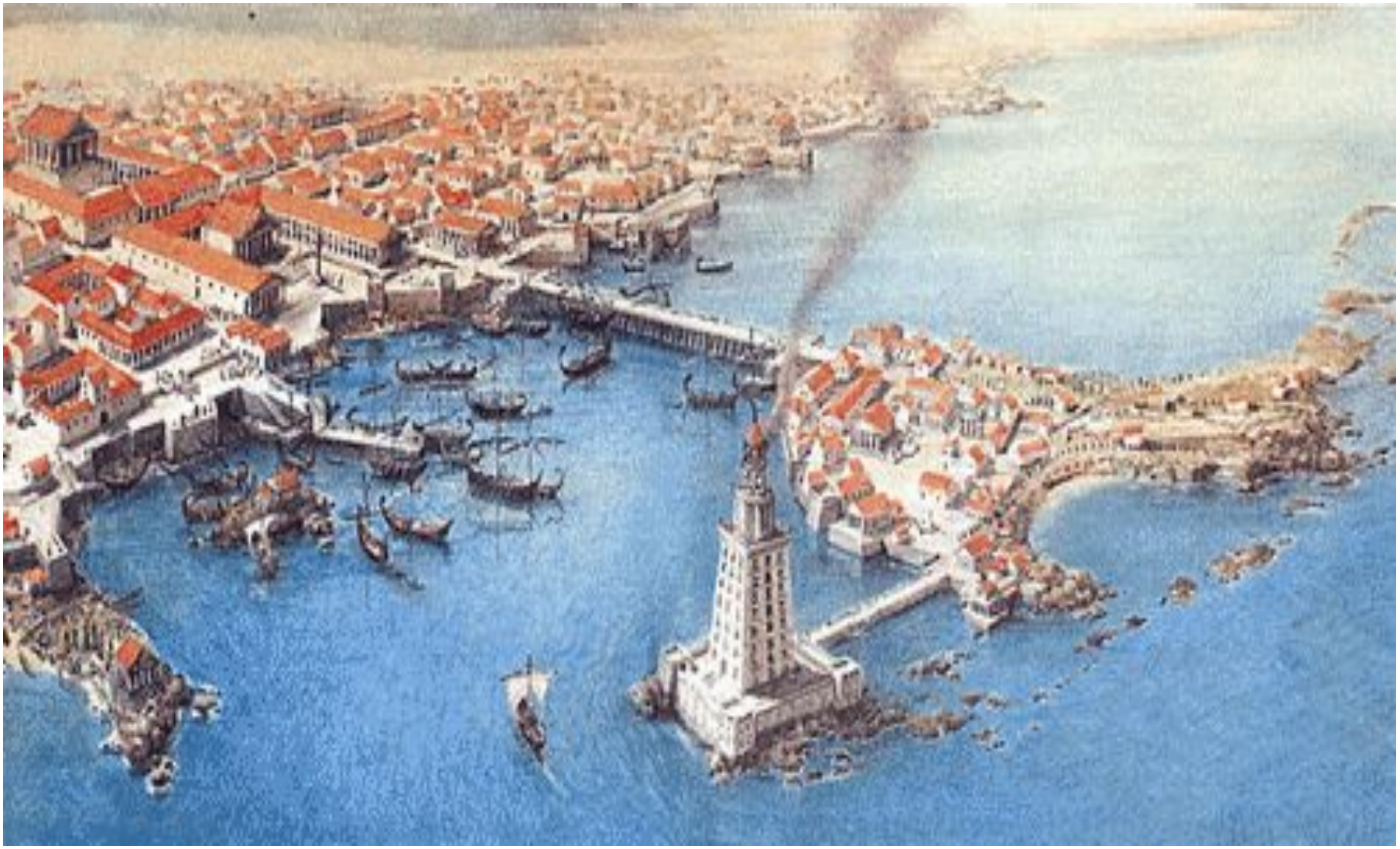

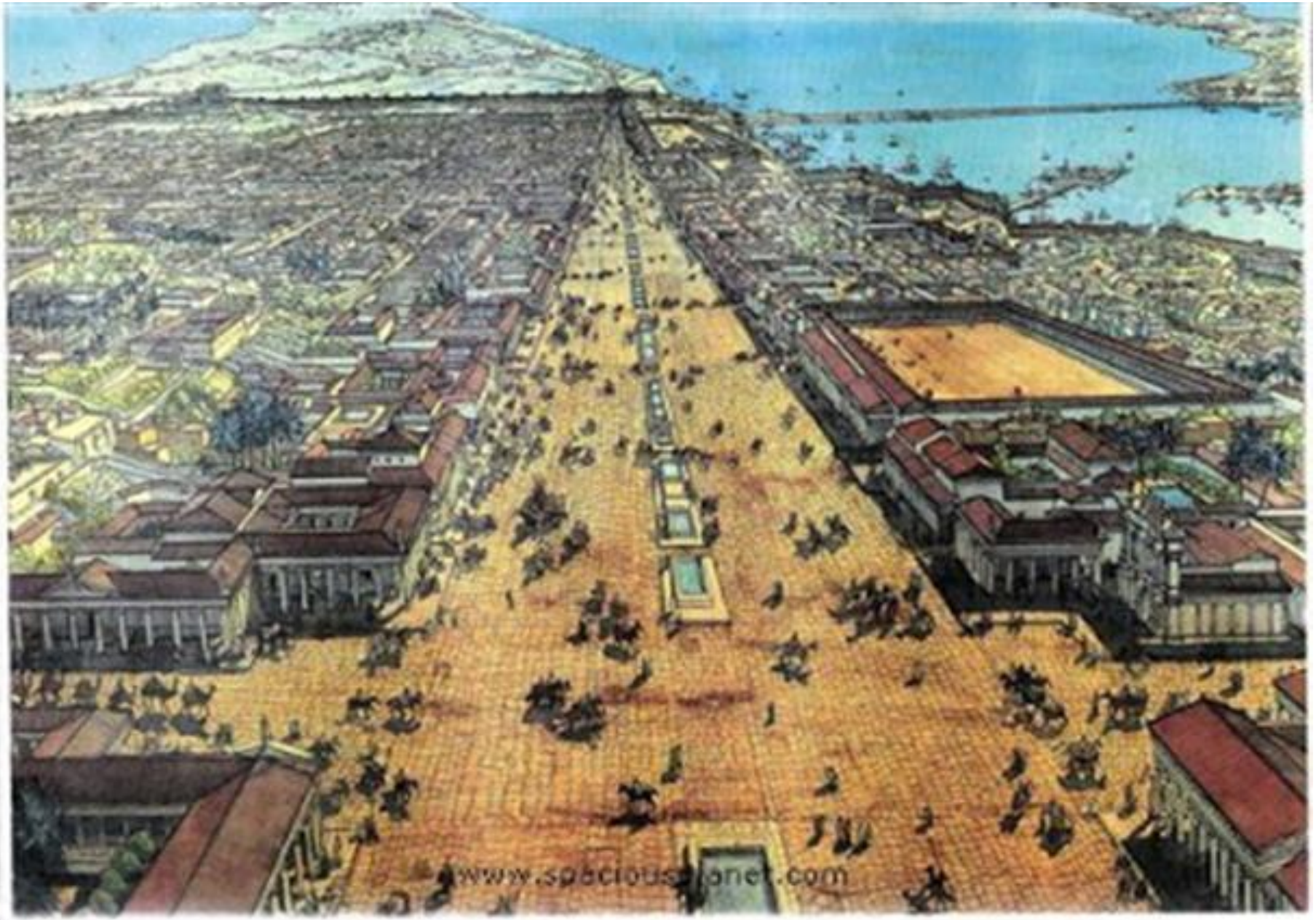
www.spaciousplanet.com

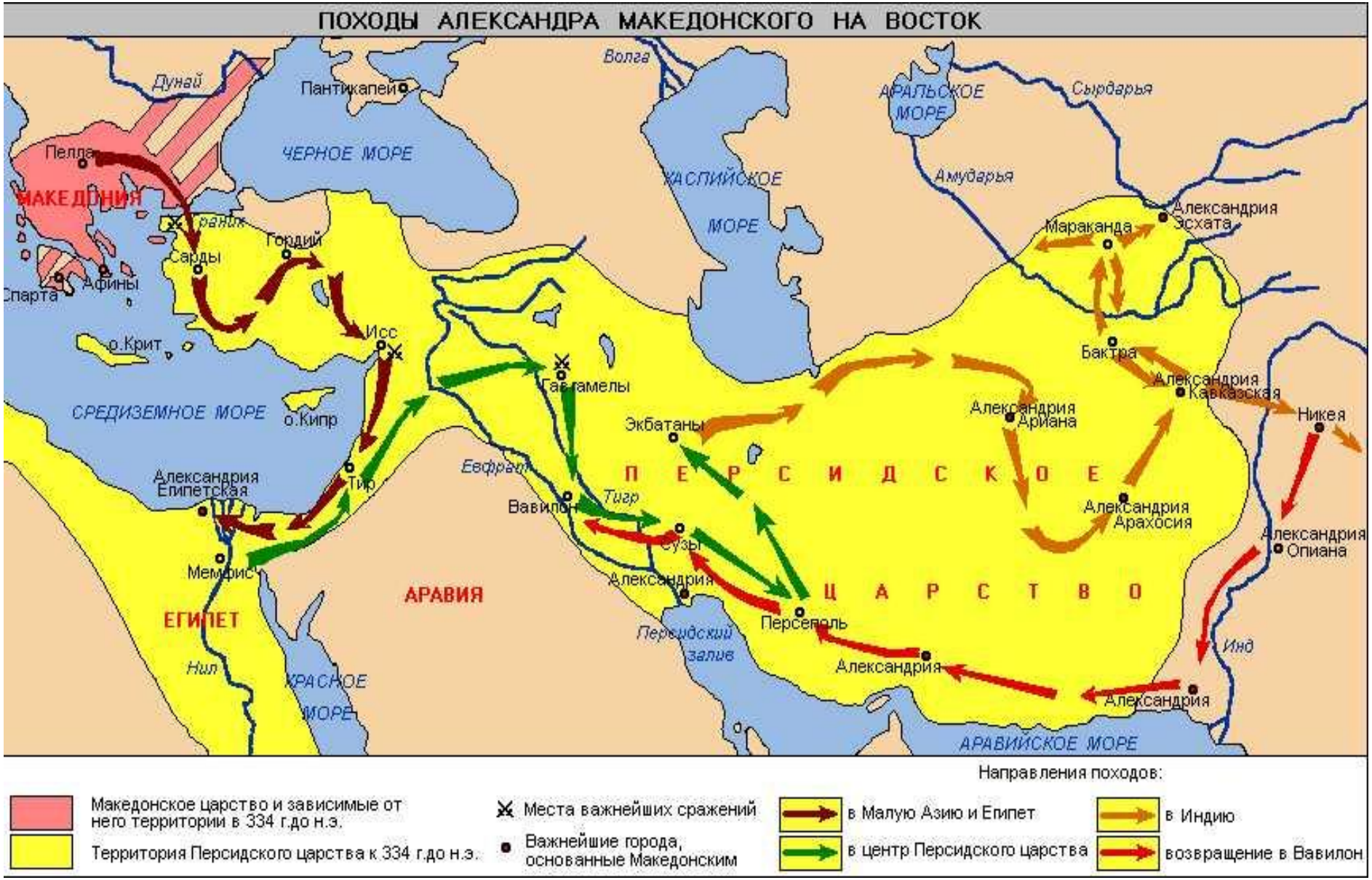
ПОХОДЫ АЛЕКСАНДРА МАКЕДОНСКОГО НА ВОСТОК
Дунай
Пантикапей
Волга
АРАЛЬСКОЕ МОРЕ
Сырдарья
Пелла
ЧЕРНОЕ МОРЕ
КАСПИЙСКОЕ МОРЕ
Амударья
МАКЕДОНИЯ
Гордий
Сарды
Афины
Спарта
Александрия Эсхата
Мараканда
о.Крит
Исс
Бактра
Александрия Кавказская
Никея
Газамелы
СРЕДИЗЕМНОЕ МОРЕ
о.Кипр
Экбатаны
Александрия Ариана
Евфрат
Тир
Александрия Египетская
П Е Р С И Д С К О Е
Вавилон
Тигр
Александрия Арахосия
Александрия Опиана
Сузы
Мемфис
АРАВИЯ
Александрия
Ц А Р С Т В О
ЕГИПЕТ
Персеполь
Персидский залив
Инд
Нил
Александрия
КРАСНОЕ МОРЕ
Александрия
АРАВИЙСКОЕ МОРЕ
Направления походов:
Македонское царство и зависимые от него территории в 334 г.до н.э.
Территория Персидского царства к 334 г.до н.э.
Места важнейших сражений
Важнейшие города, основанные Македонским
в Малую Азию и Египет
в центр Персидского царства
в Индию
возвращение в Вавилон

Битва при Гавгамелах

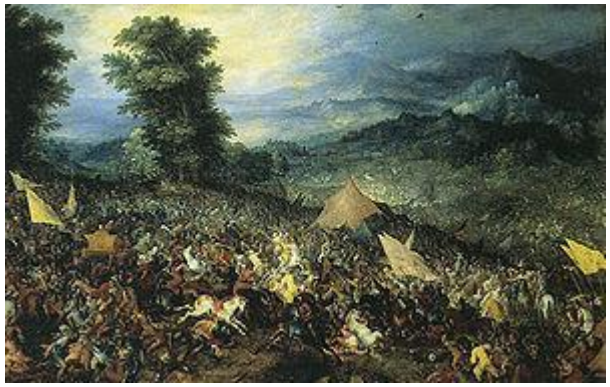

Дата 1 октября 331 до н. э.
Место Гавгамелы (рядом с Мосулом в Ираке)

Силы сторон	
Македония	Персия
40 тыс. пеших, 7 тыс. конных	100 тысяч конных и 400 тысяч пеших (Юстин) 45 тысяч конницы и 200 тысяч пехоты (Курций)

Потери	
1200 убитых	30 тысяч убитых (Арриан) 40 тысяч убитых (Курций) 90 тысяч убитых (Диодор)

Таис призывает поджечь Персеполь

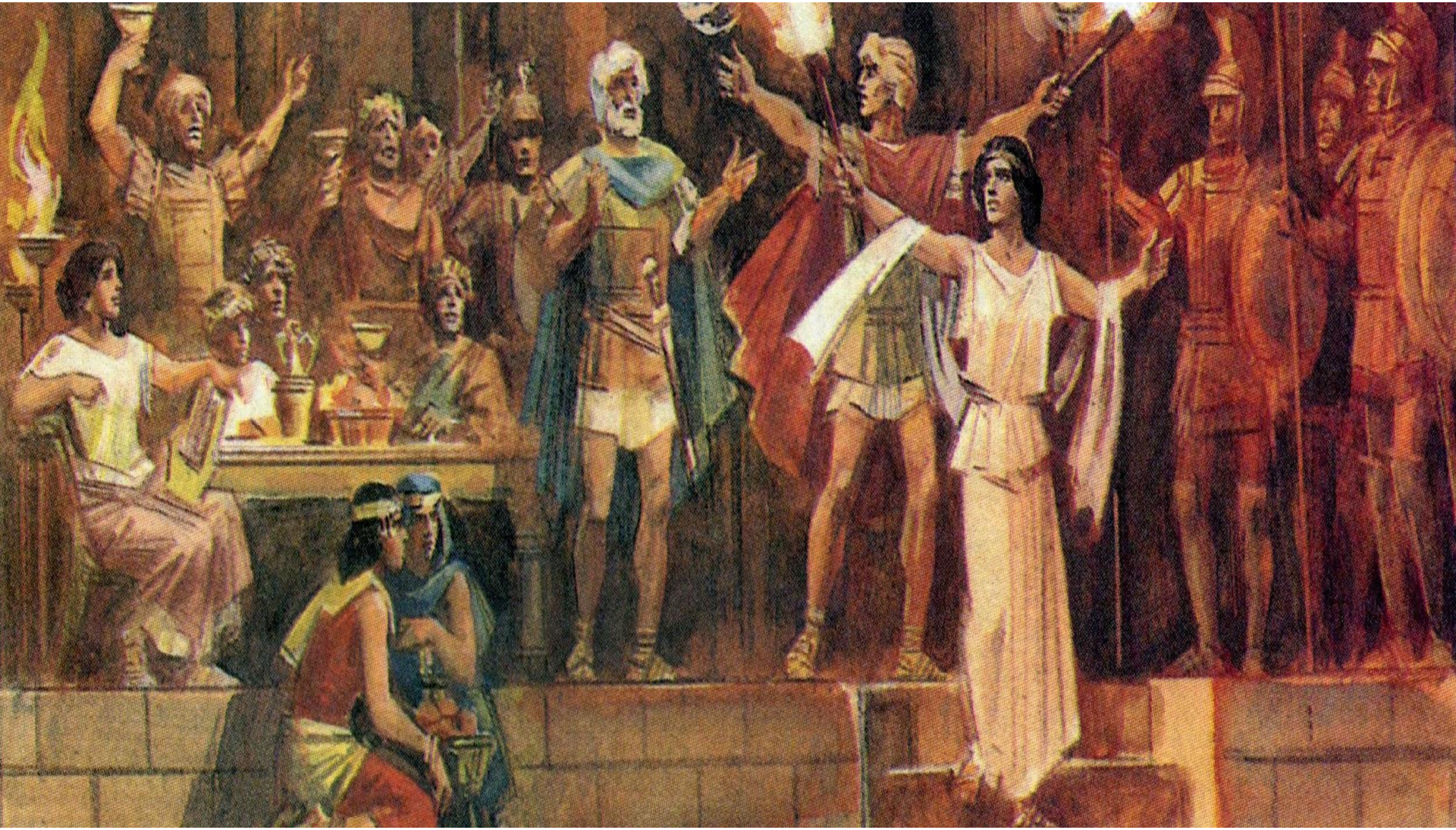

Память об Александре?

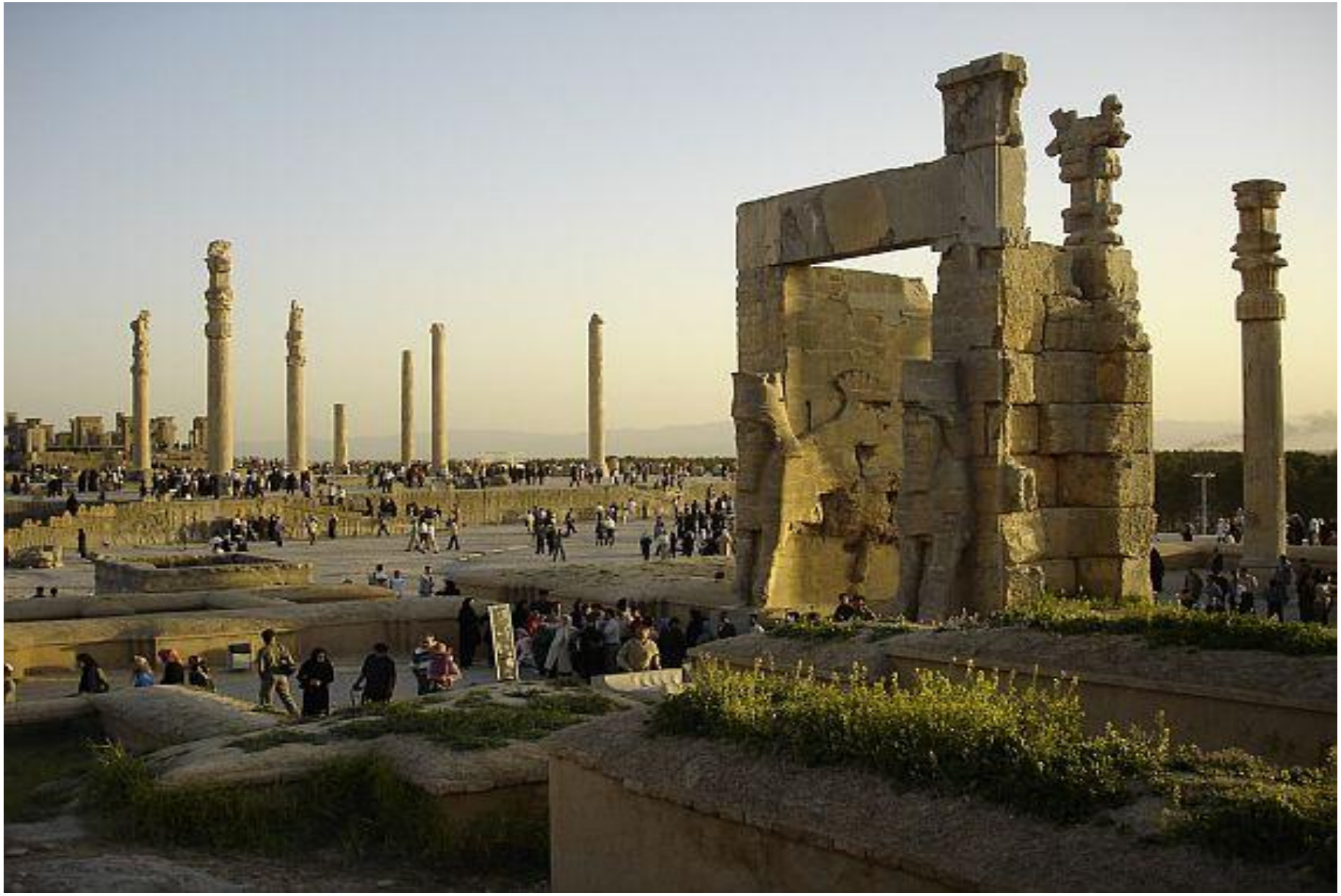

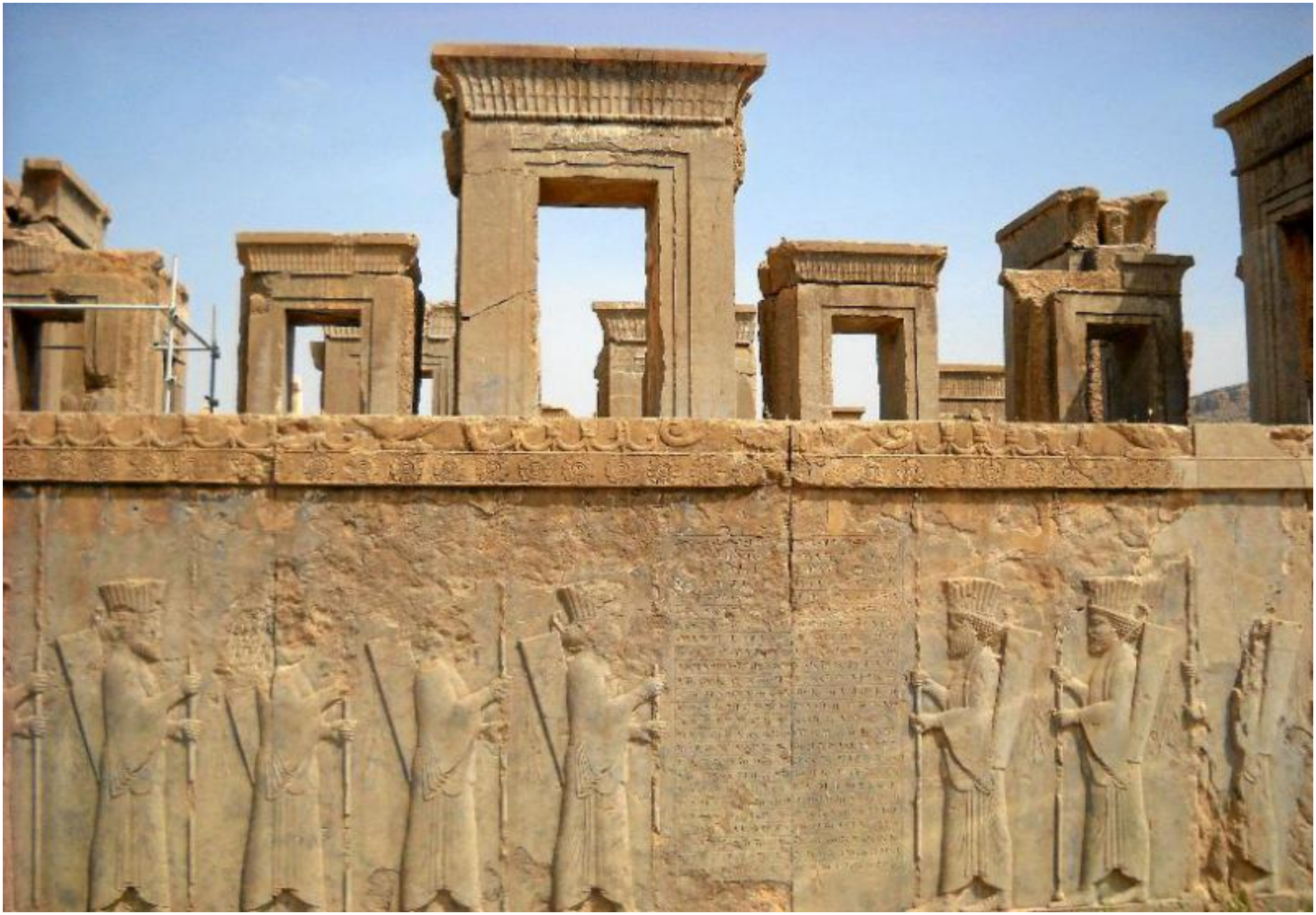

Какие территории завоевал Александр и почему вернулся назад?

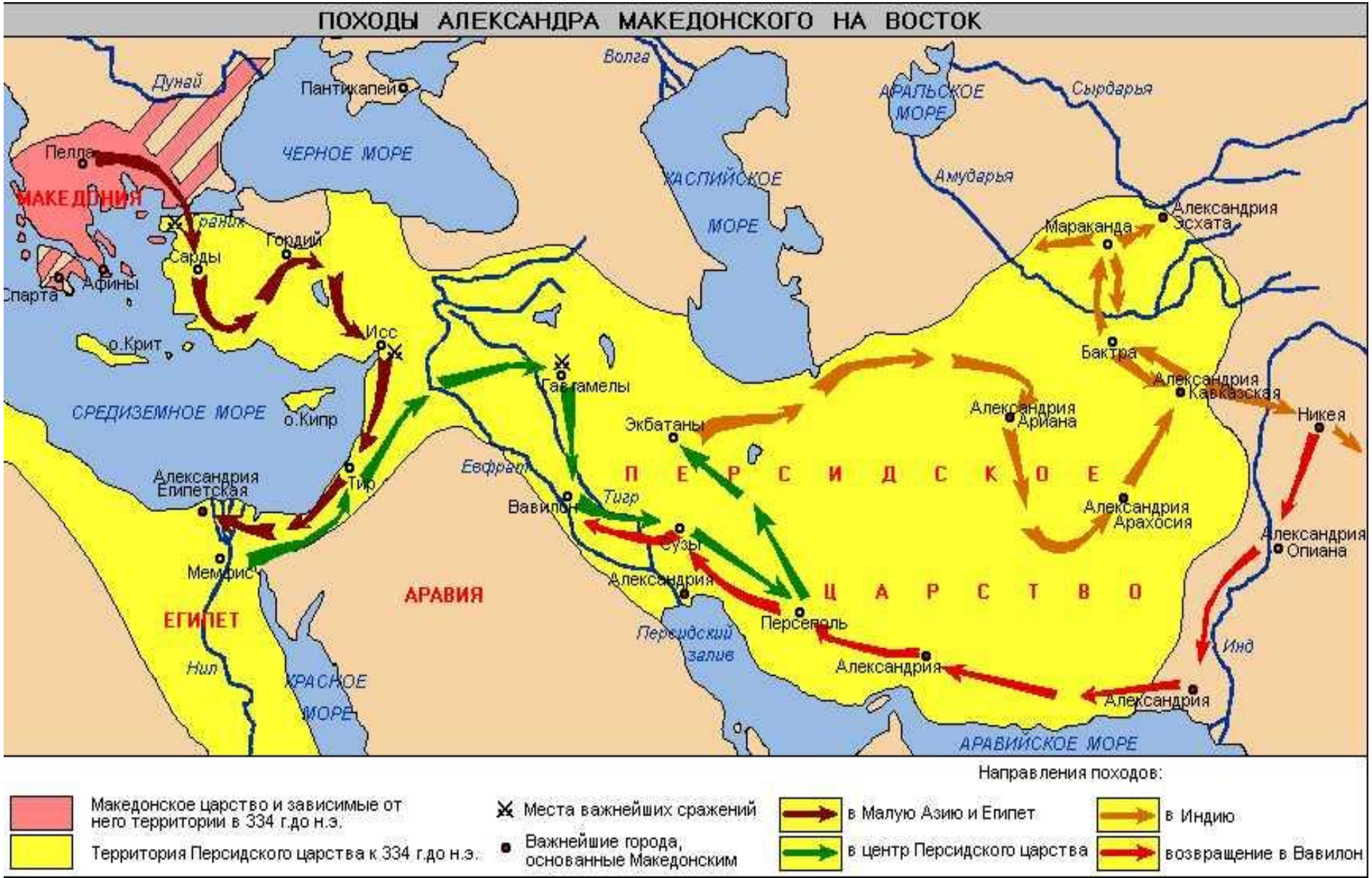

Как историки оценивают Александра Македонского? Поинтересуйся?

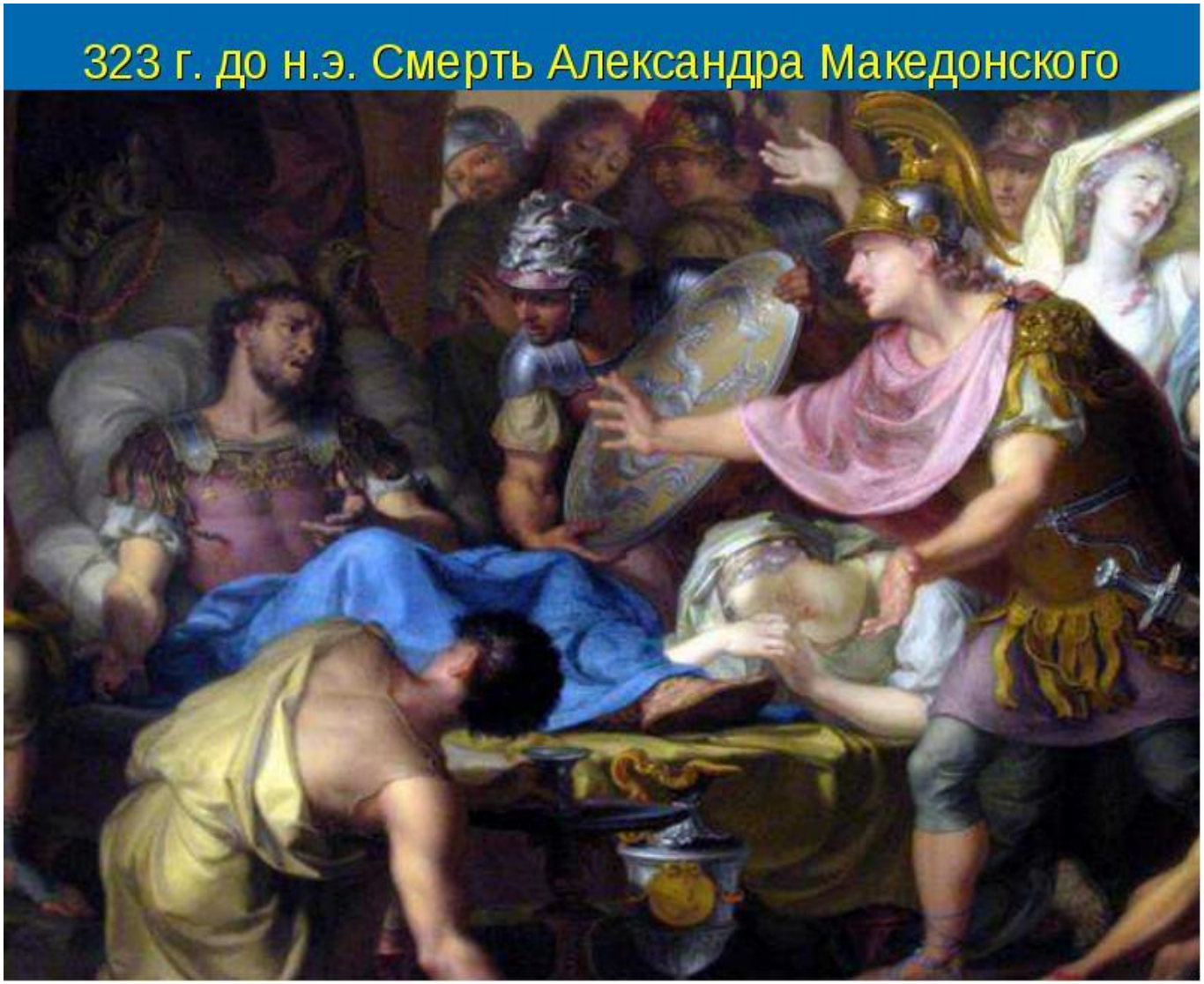

Гробница Александра Македонского.

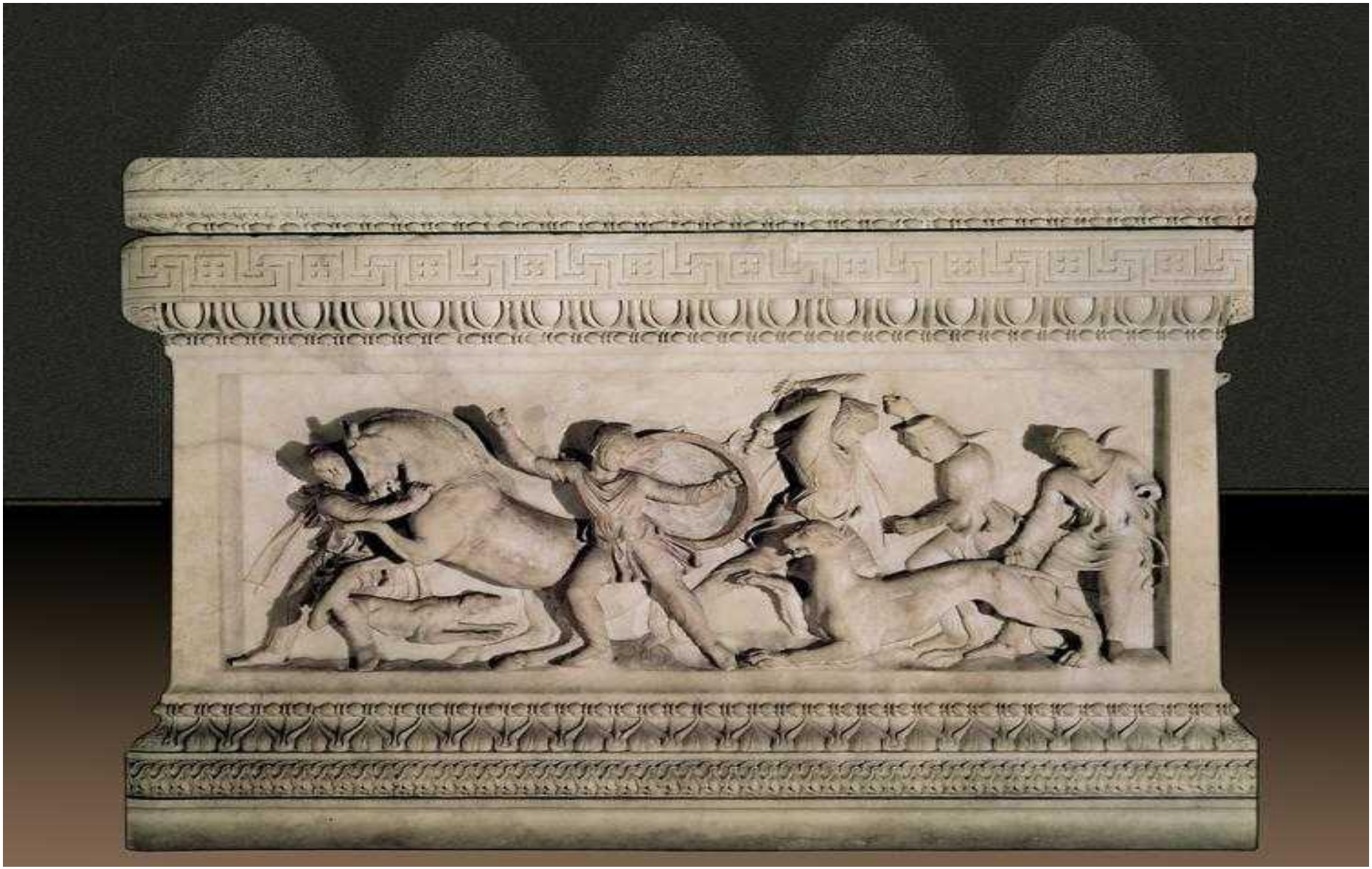

Узнай, где она находится.

Распад державы Александра.

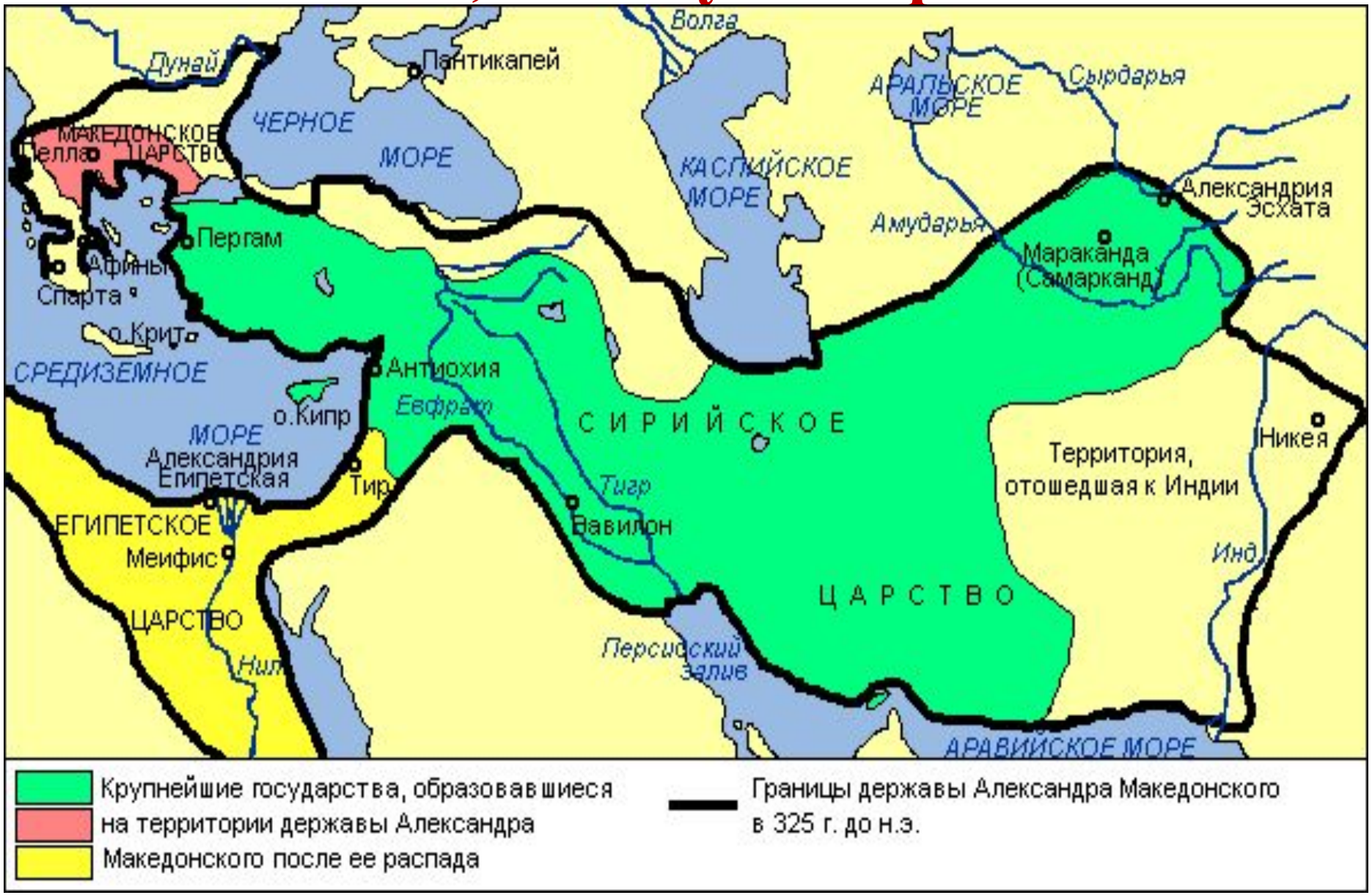

Объясните, почему это произошло.

Проверь себя!

- **Отметьте на ленте времени начало и окончание похода Александра.**
- **Назовите причины побед Александра.**
- **Найдите на карте города с одинаковым названием. Сколько их? О чём это говорит?**

Александрия Египетская. Определите главные части города.

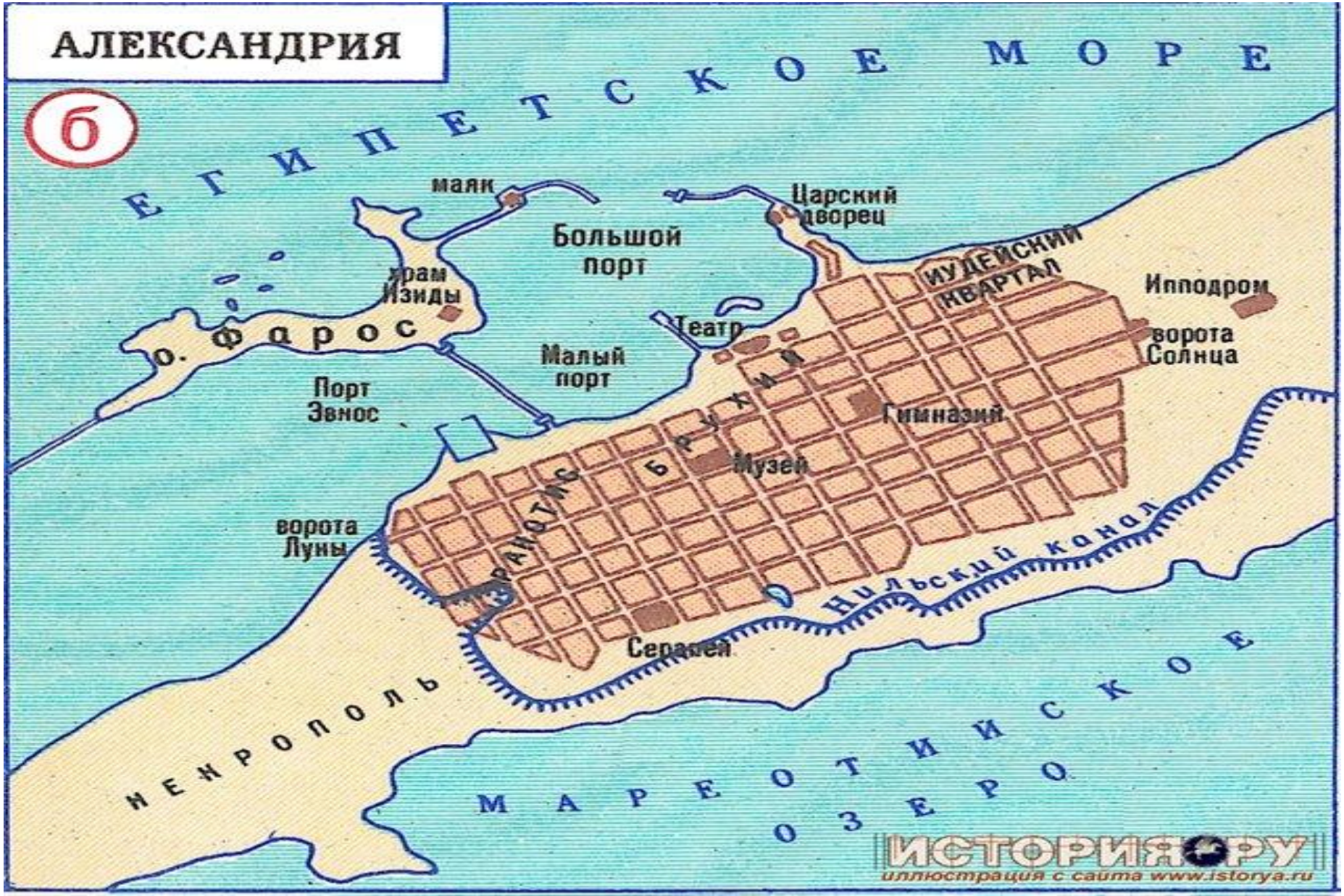

???

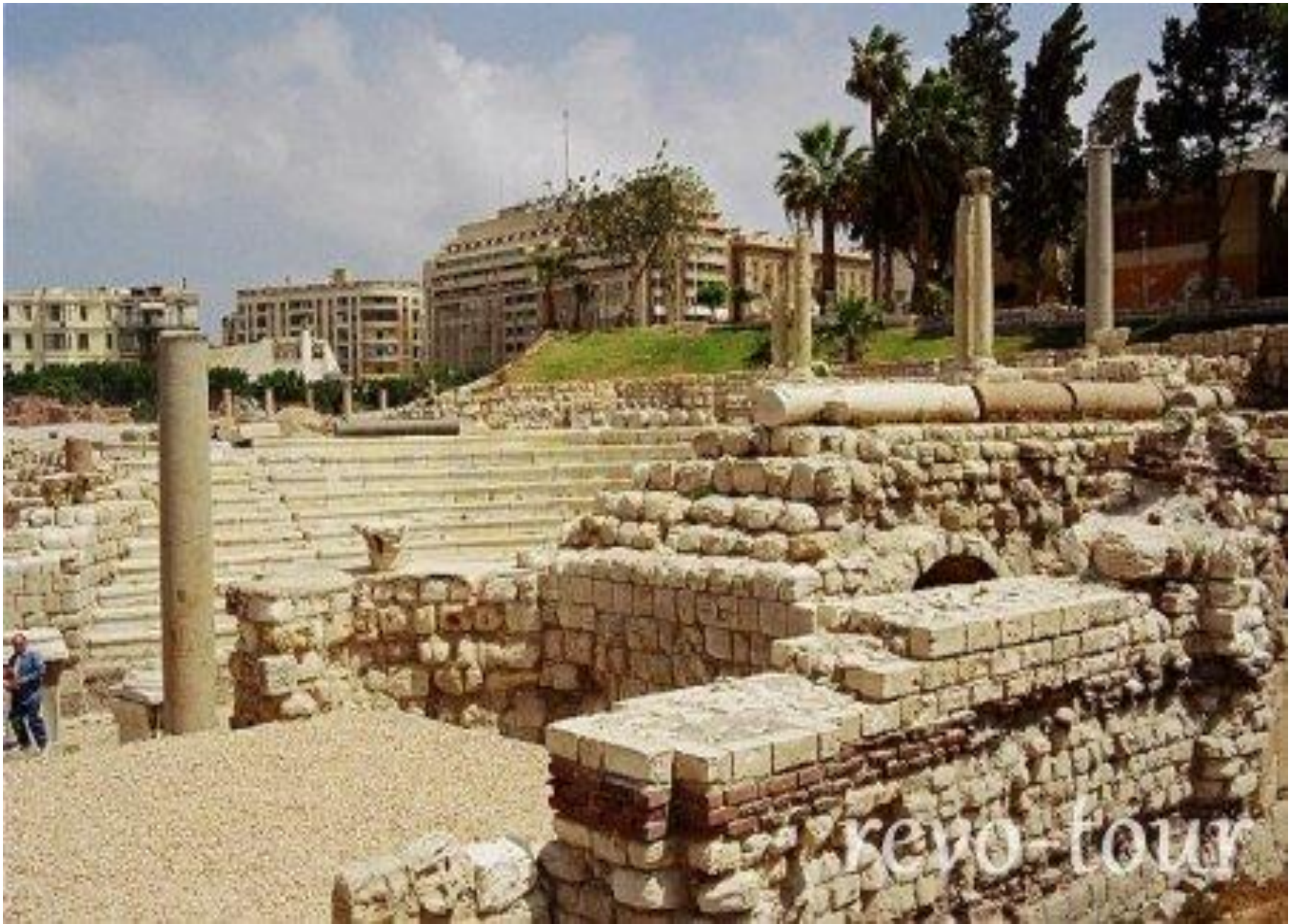
reno-tour

???

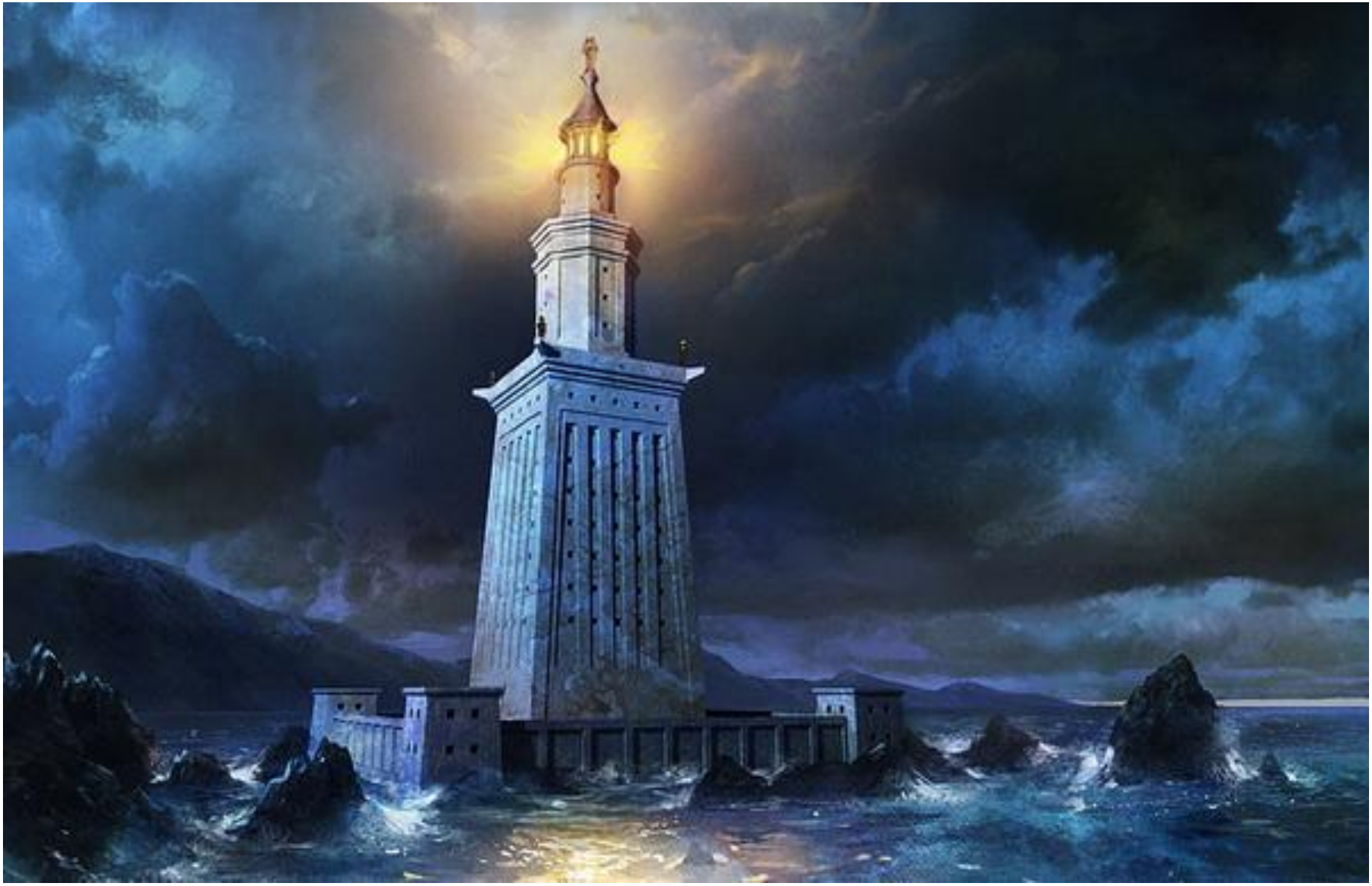

Крепость Кайт Бей, построенная в 15 веке на руинах маяка.

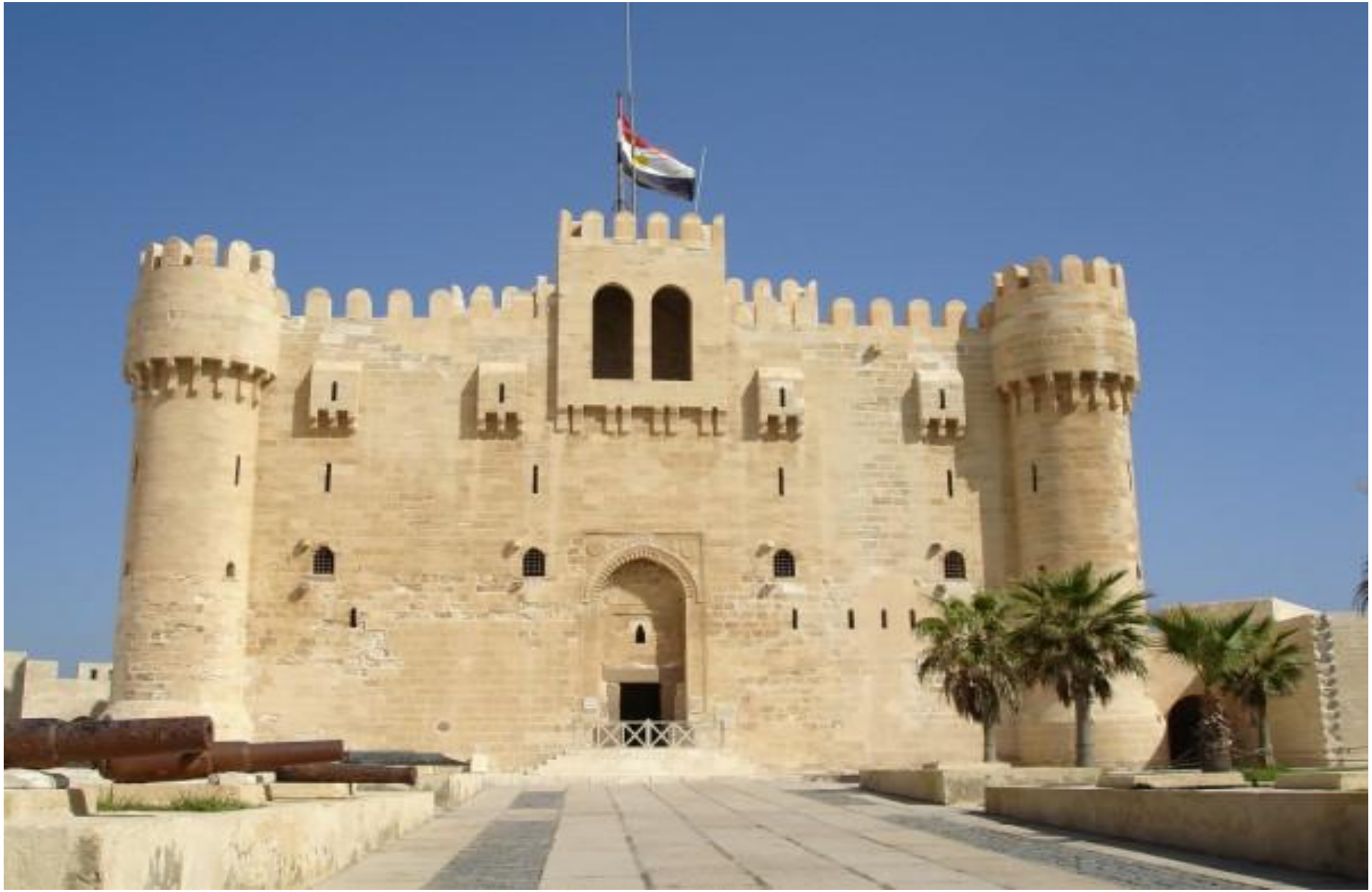

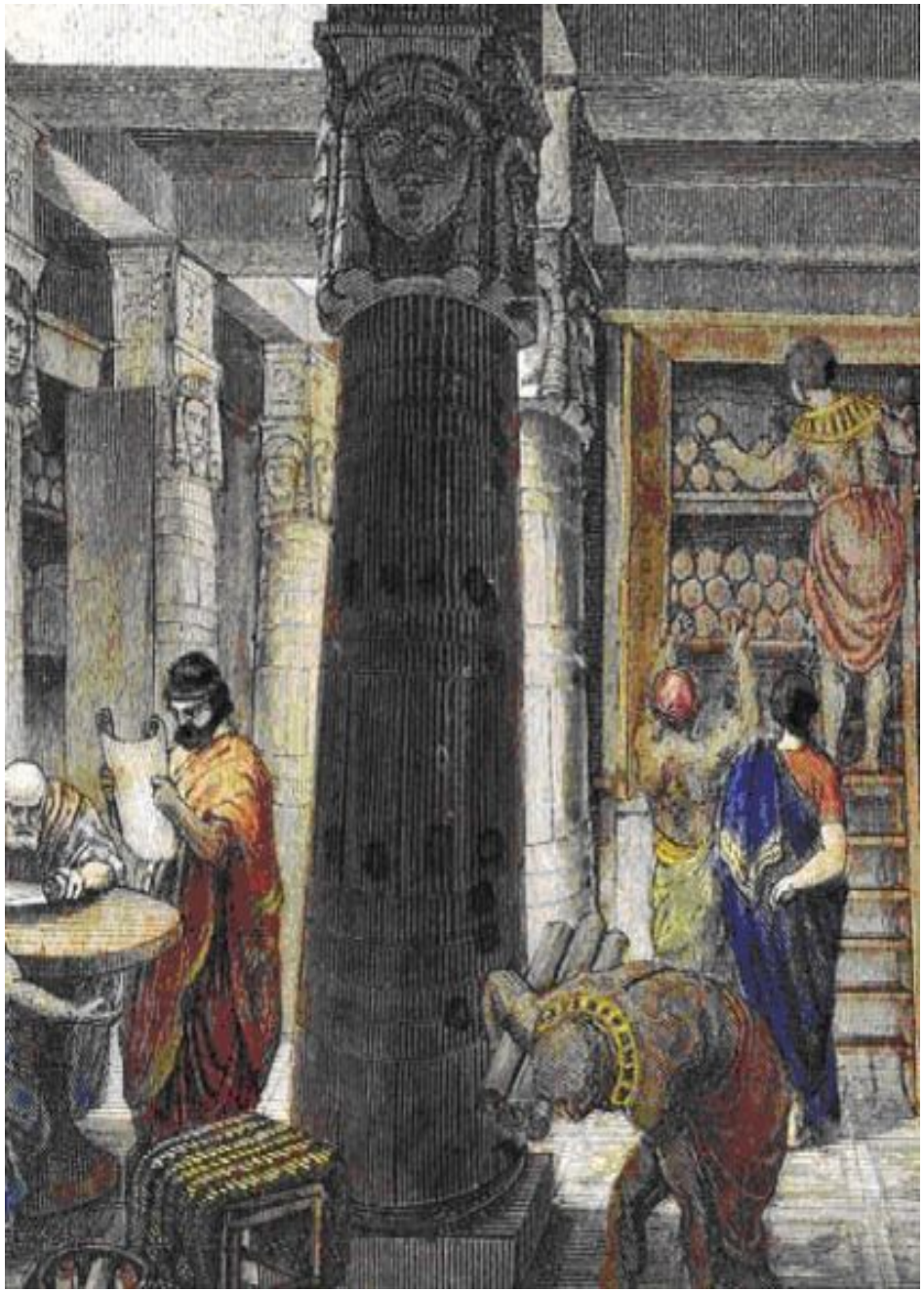

???

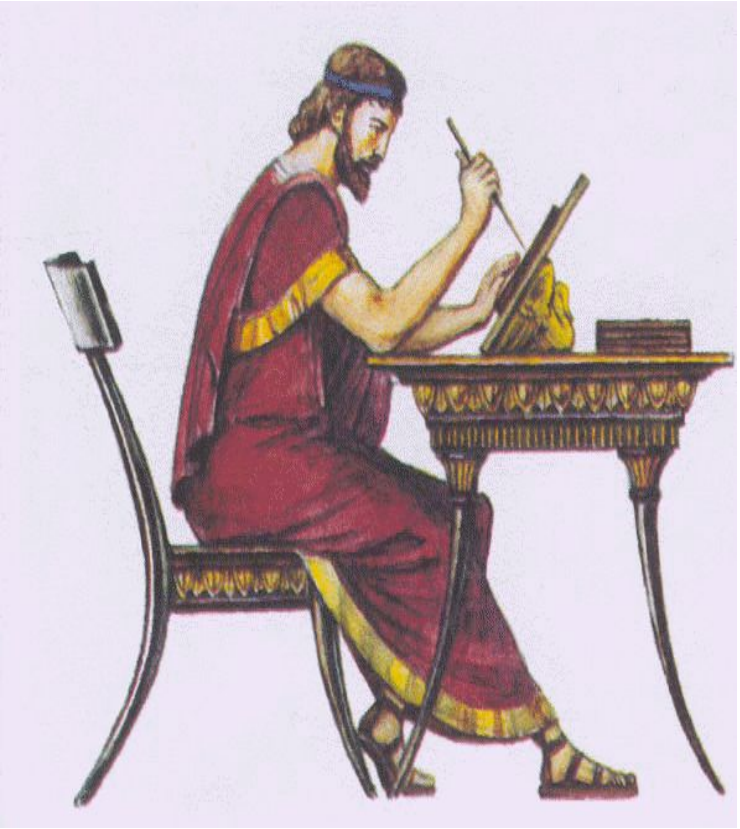

План Музея.

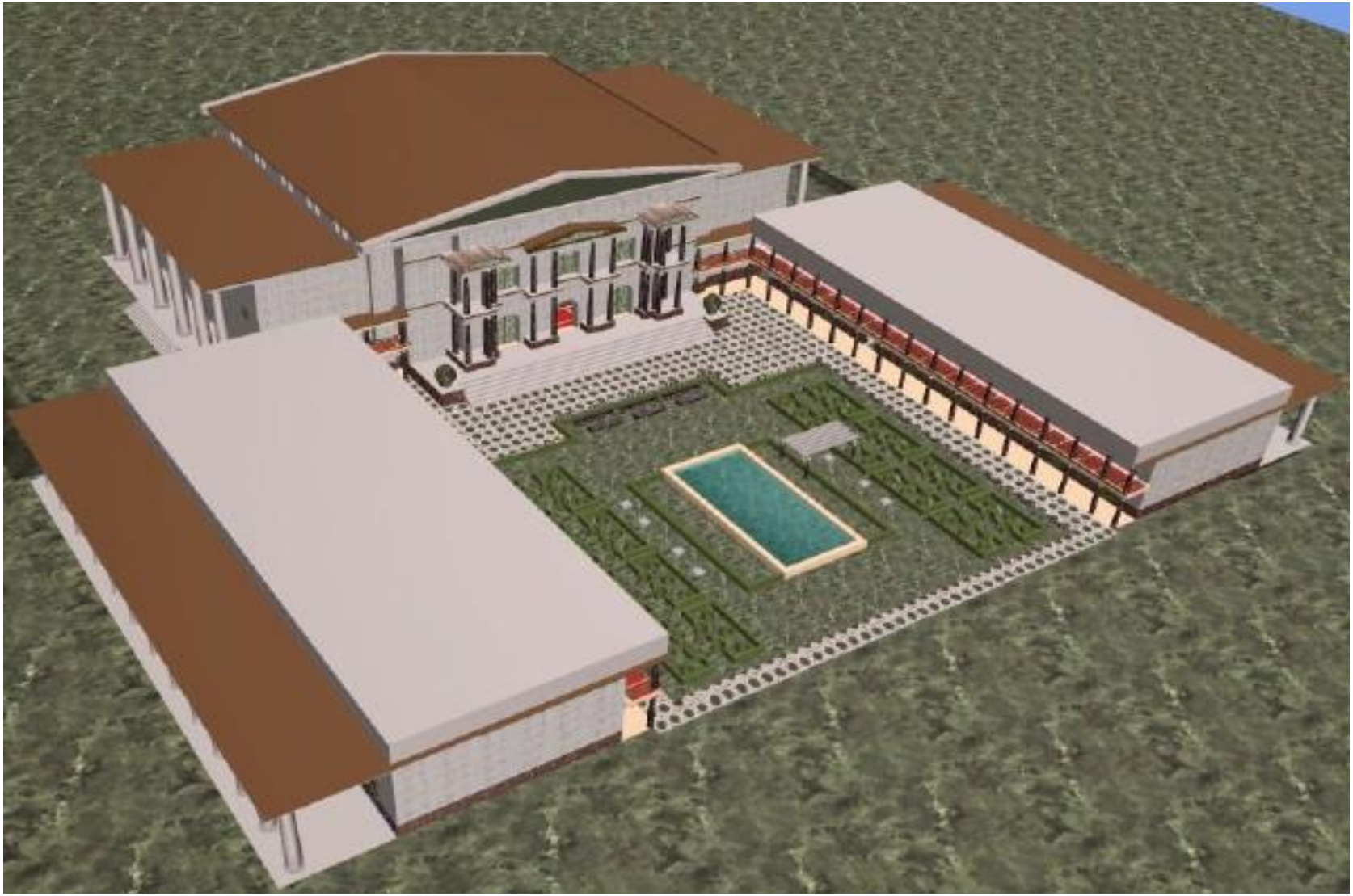

Современная библиотека.

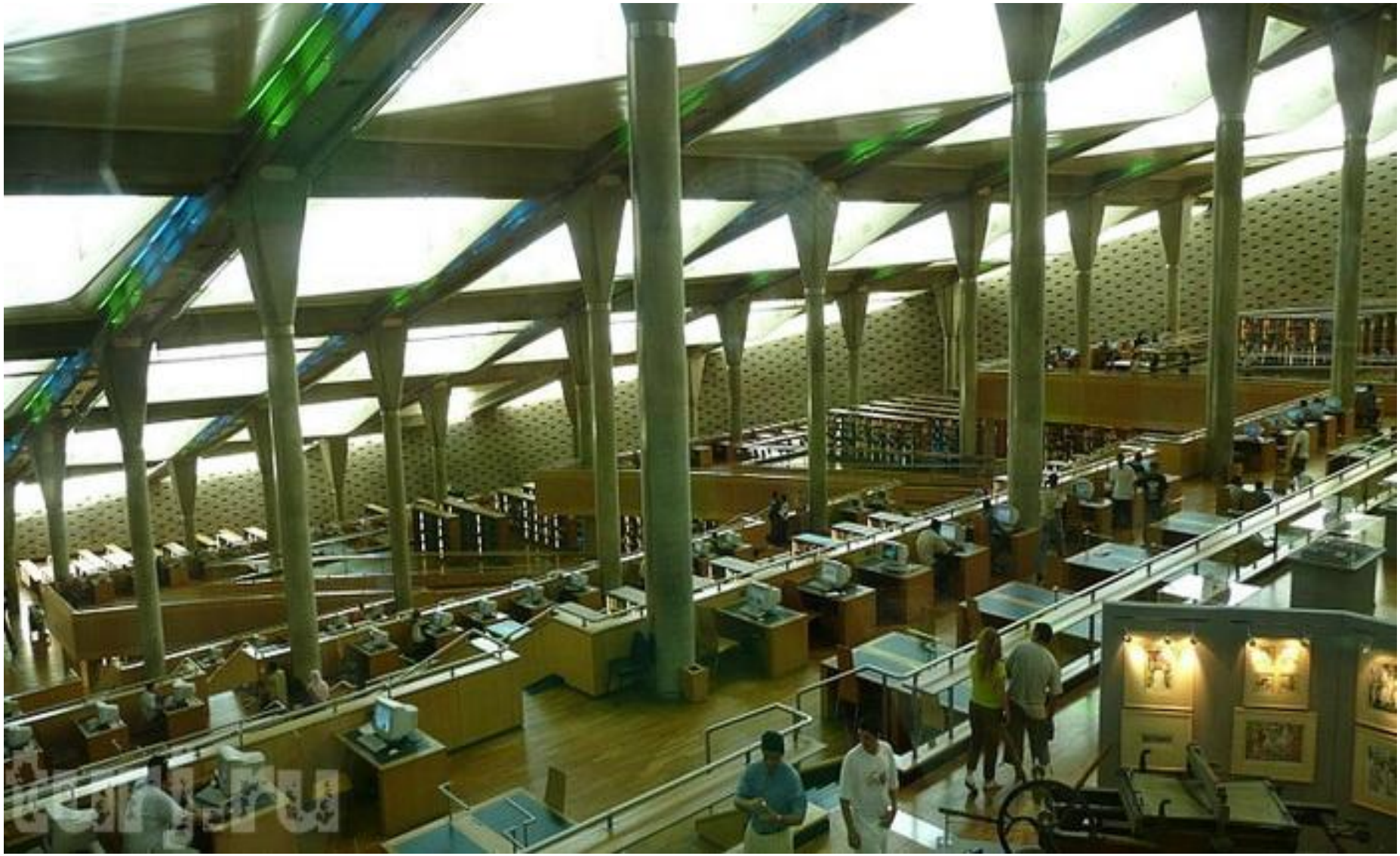

Что вы знаете об этих людях?

Эвклид

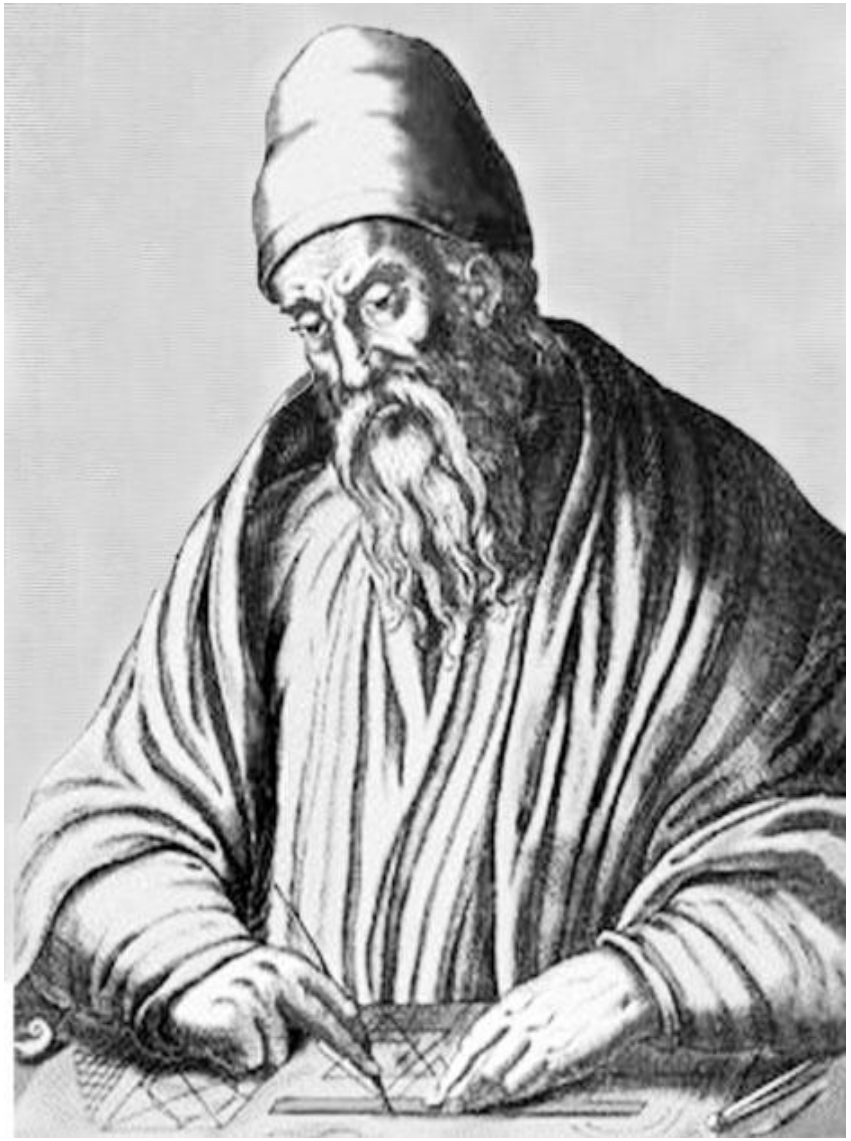

Архимед

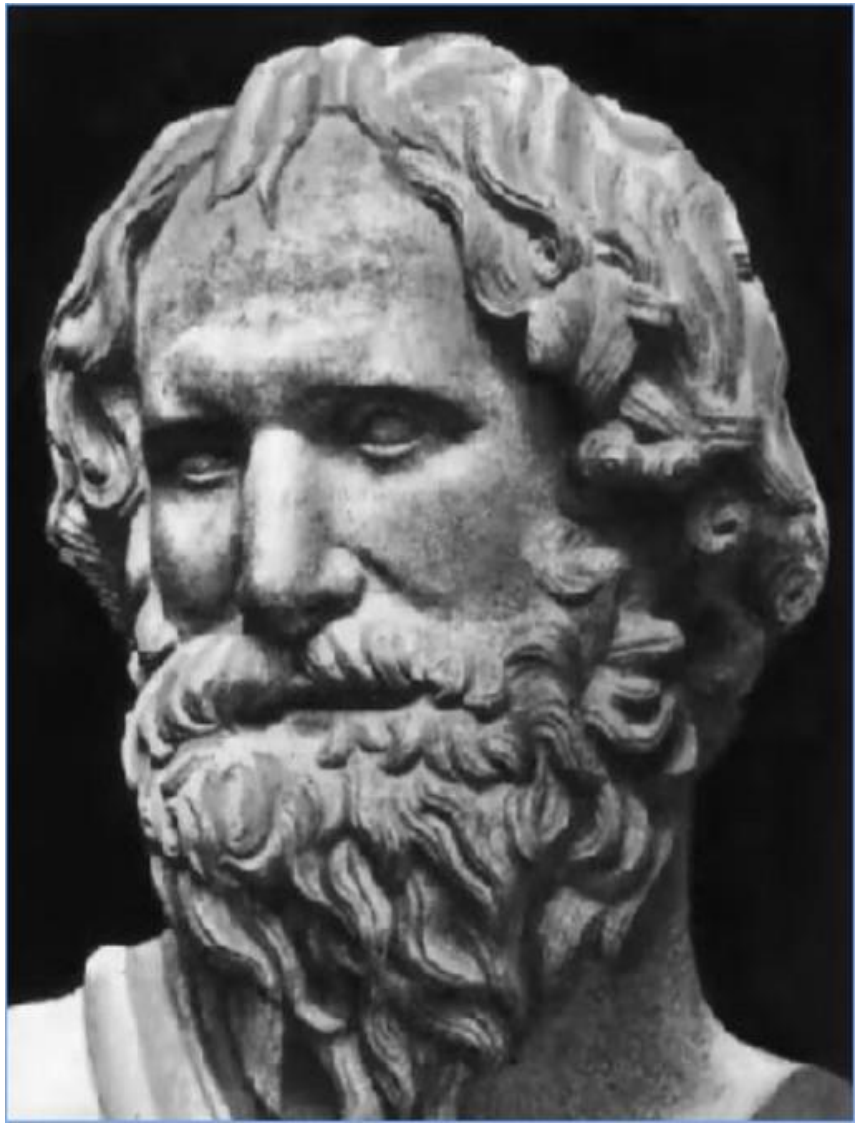

Гипатия

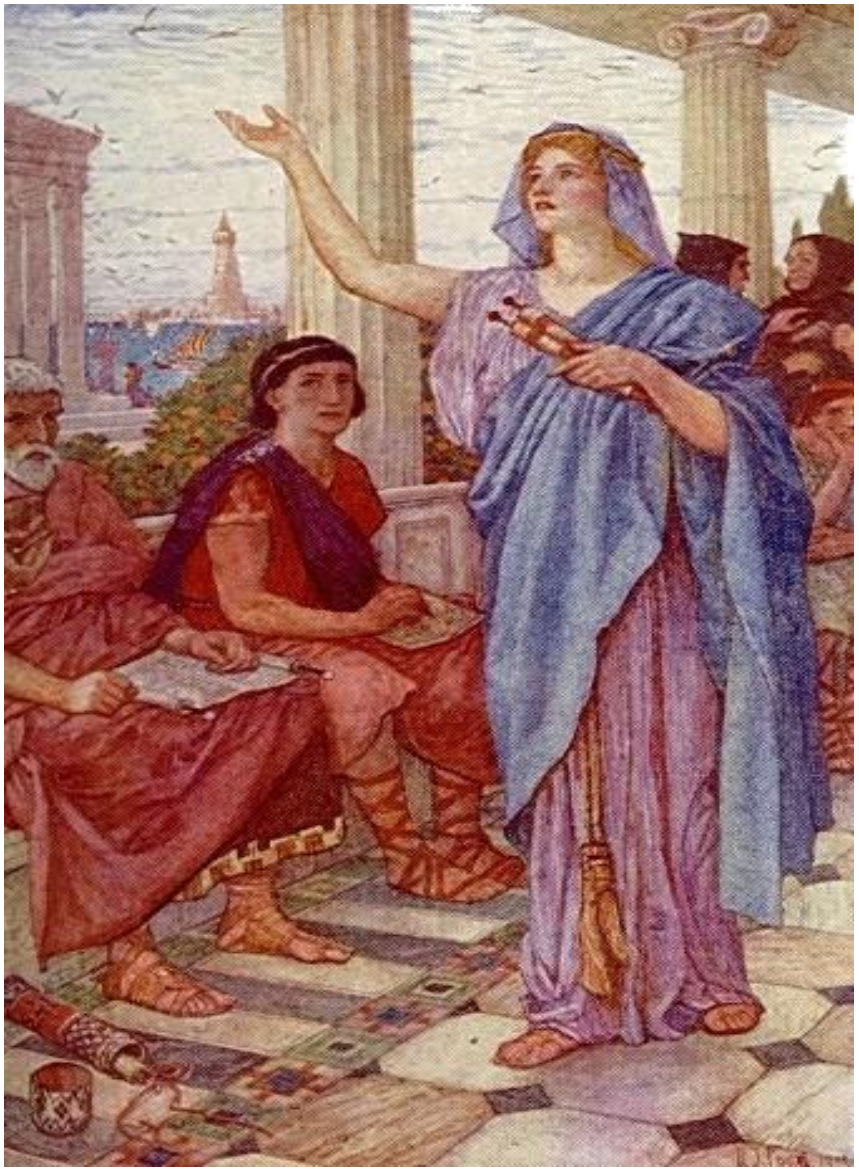

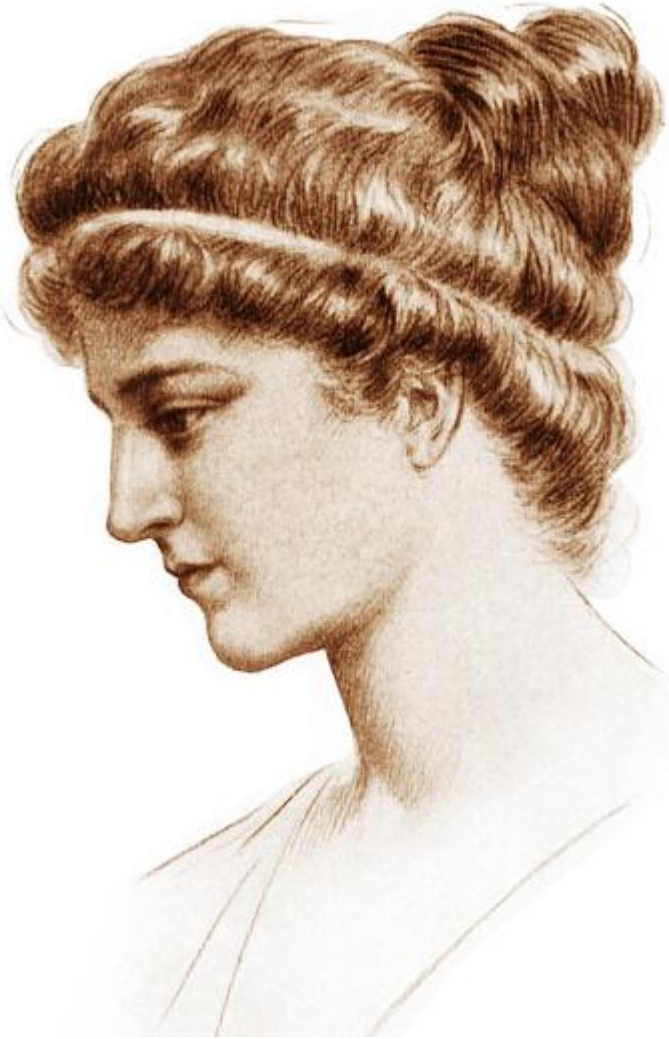

Допишите предложения.

- Я узнал о Греции много нового, например…
- Больше всего мне понравилось…
- Я еще хочу узнать о …
- Греция- это…