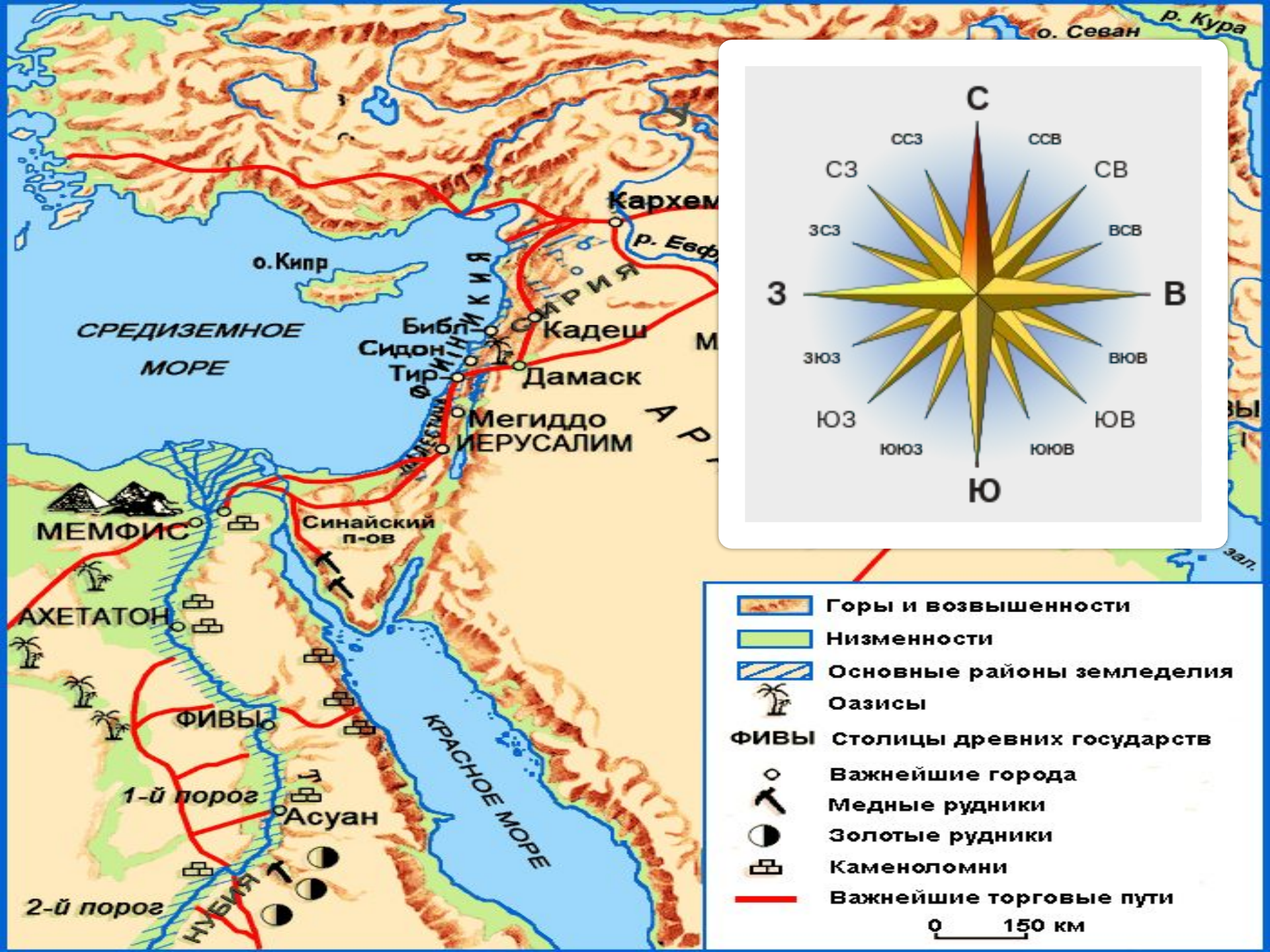
о. Севан
р. Кура
С
ССЗ
ССВ
СЗ
СВ
ЗСЗ
ВСВ
З
В
ЗЮЗ
ВЮВ
ЮЗ
ЮВ
ЮЮЗ
ЮЮВ
Ю
Кархем
р. Евф
о. Кипр
СРЕДИЗЕМНОЕ МОРЕ
Библ
Сидон
Тир
Кадеш
Дамаск
Мегиддо
ИЕРУСАЛИМ
МЕМФИС
Синайский п-ов
АХЕТАТОН
ФИВЫ
1-й порог
Асуан
2-

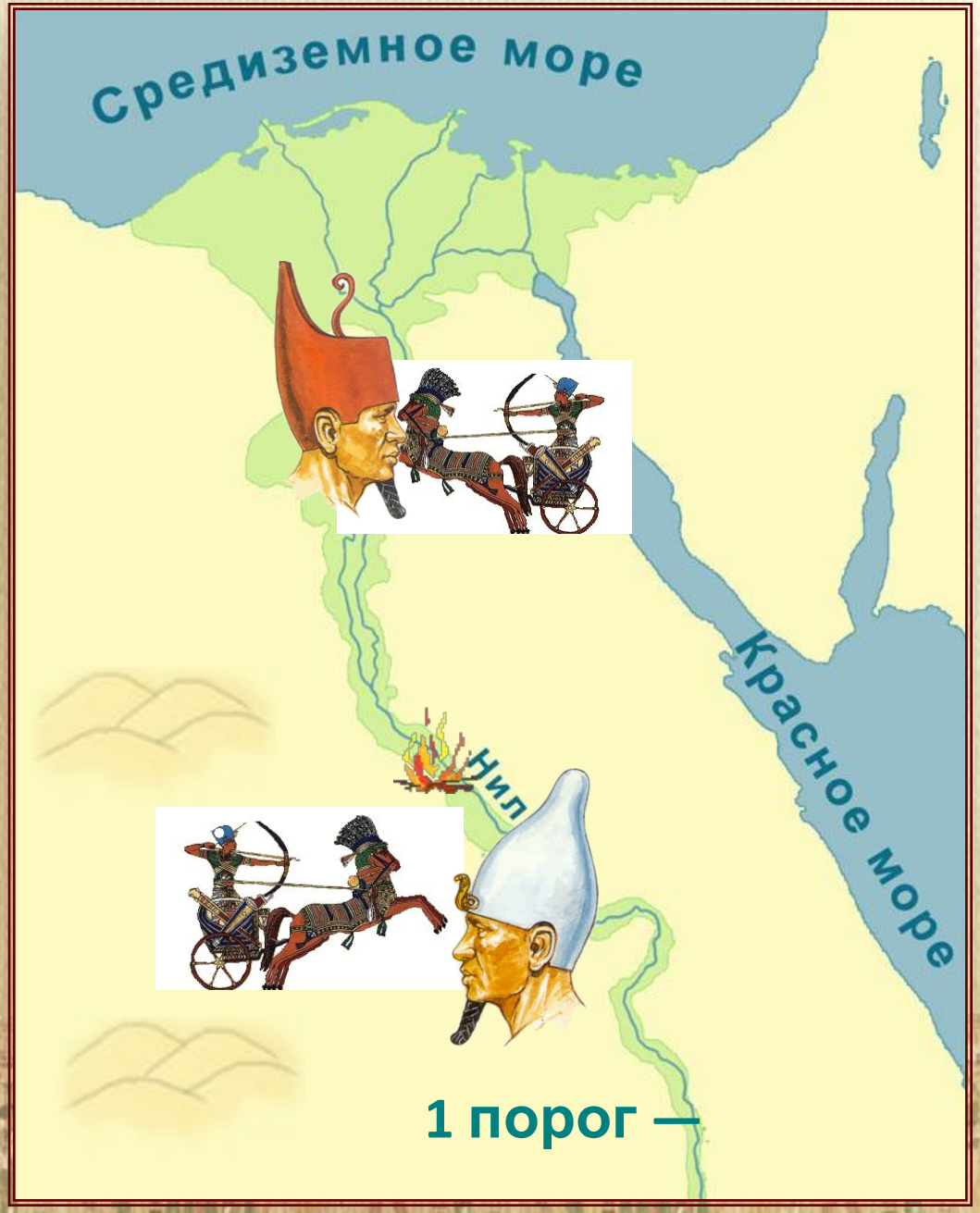

й порог
НУБИЯ
КРАСНОЕ МОРЕ
Горы и возвышенности
Низменности
Основные районы земледелия
Оазисы
ФИВЫ Столицы древних государств
Важнейшие города
Медные рудники
Золотые рудники
Каменоломни
Важнейшие торговые пути
0 150 км

Царь Северного Египта носил корону, которая была красного цвета, а у царя Южного Египта корона была белого цвета. Цари ожесточенно воевали друг с другом.

Отметьте на ленте времени Дату образование единого Египетского царства

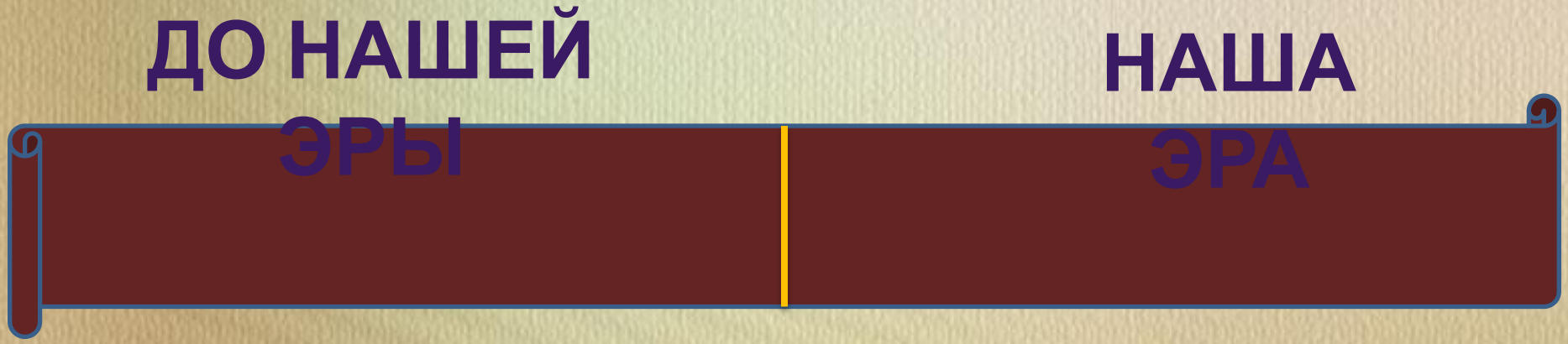

«Живые убитые»

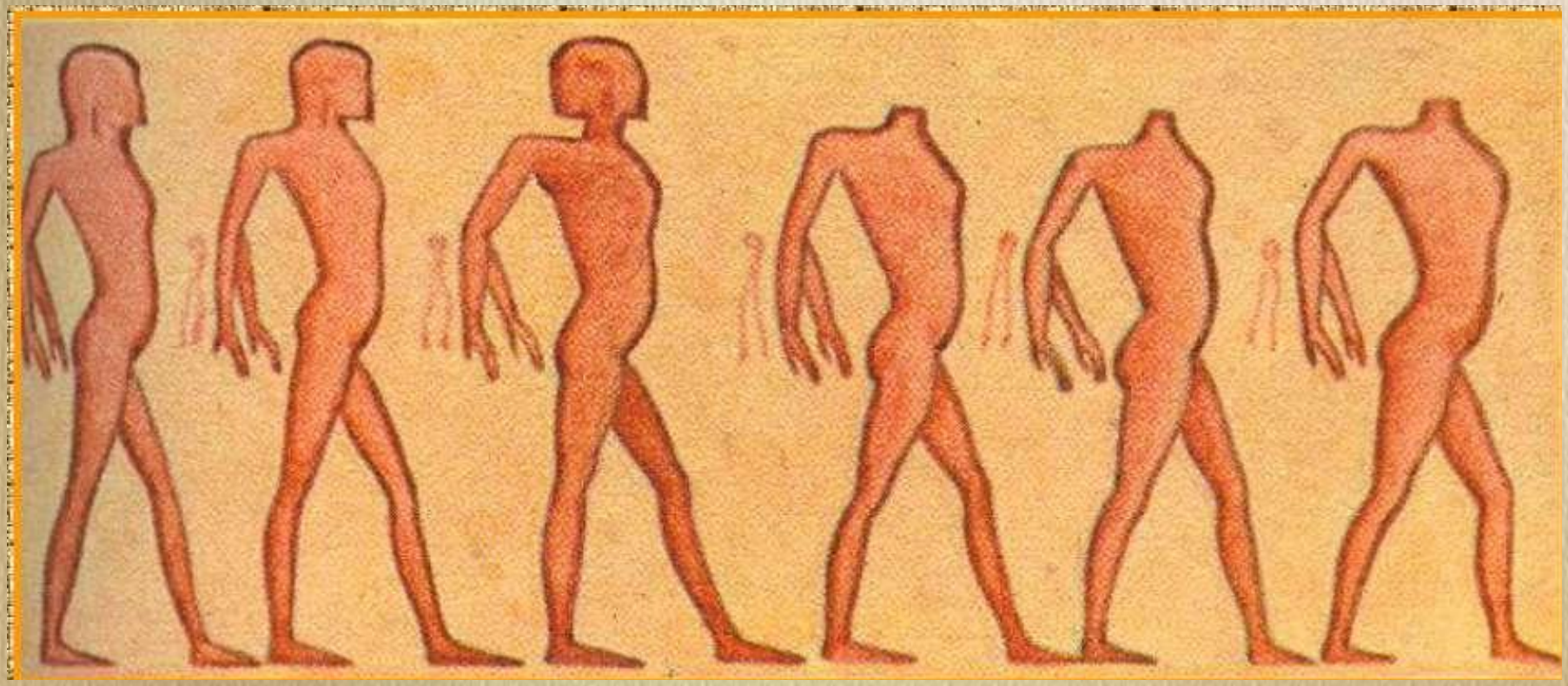

Жители Древнего Египта

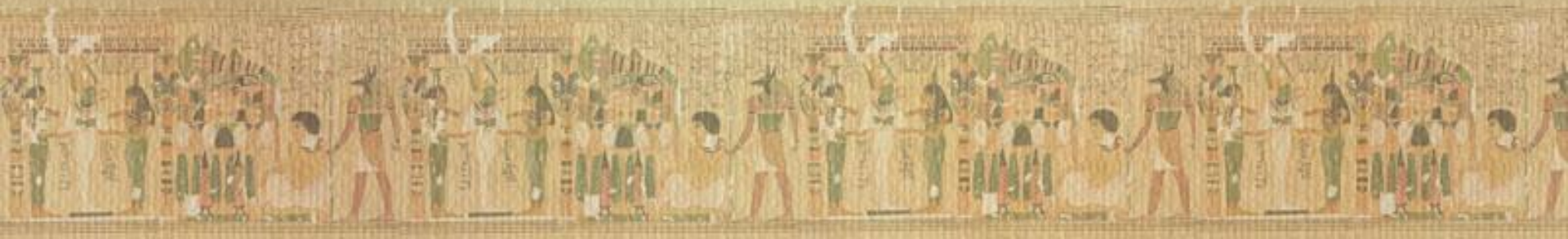

ФАРАОН

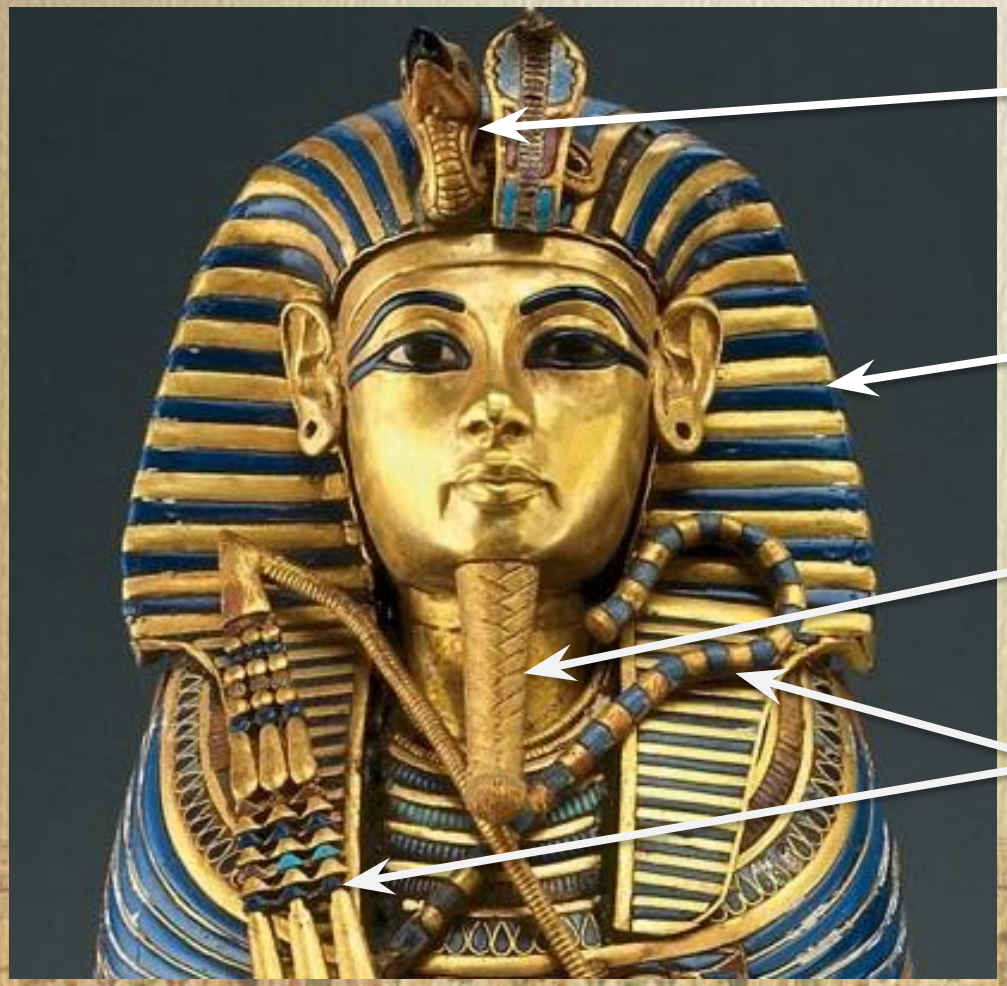

Дайте оценку советам старого вельможи. Можно ли понять какой была власть фараона и чего требовал фараон от подданных?

«Если ты человек приближенный и сидишь в совете своего господина, сиди осторожно и остерегайся, ибо слово труднее всякой работы!.. Сгибай спину перед твоим начальником, и твой дом будет полон имуществом»

Храм Рамсеса III

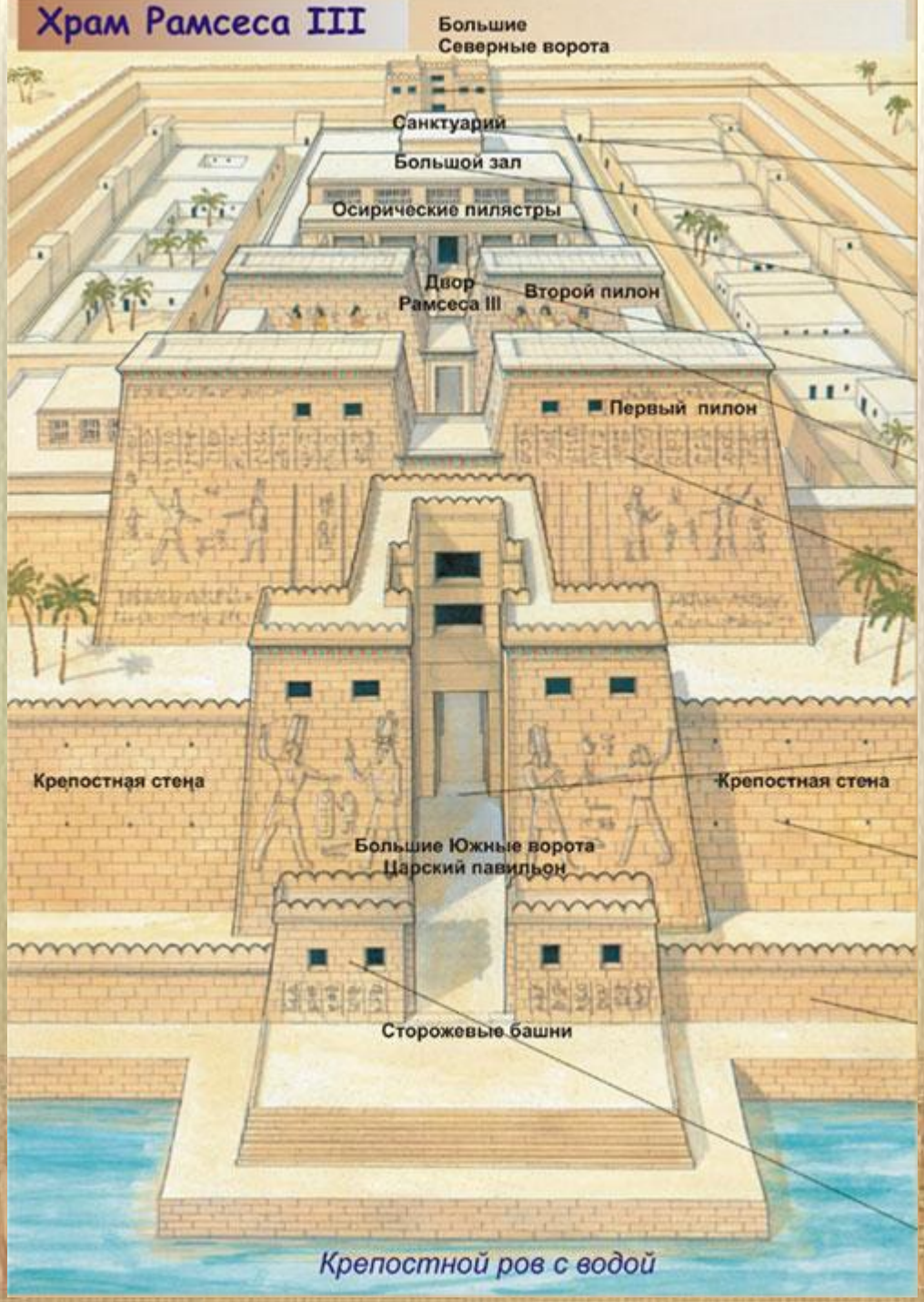

Рабство

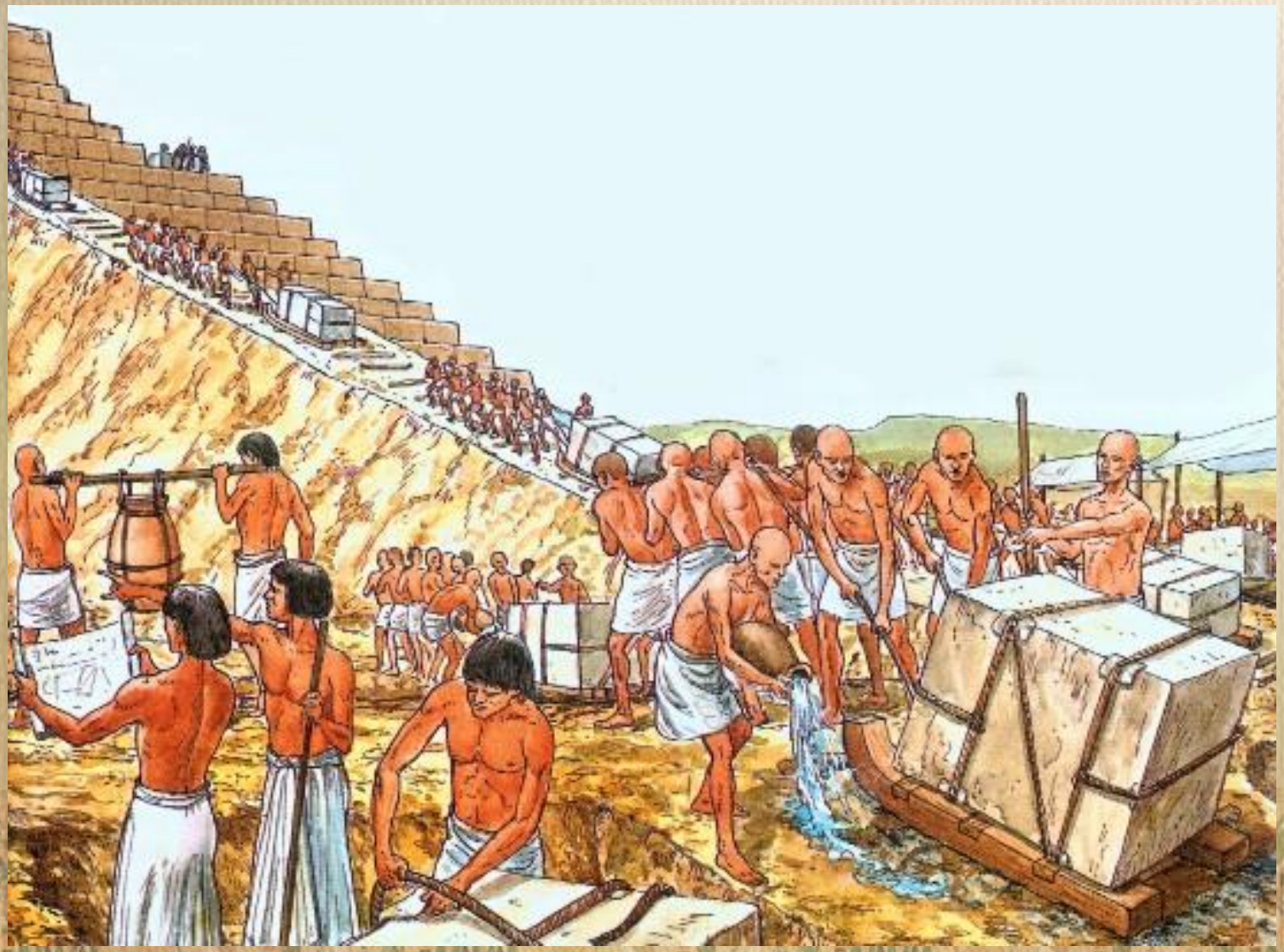

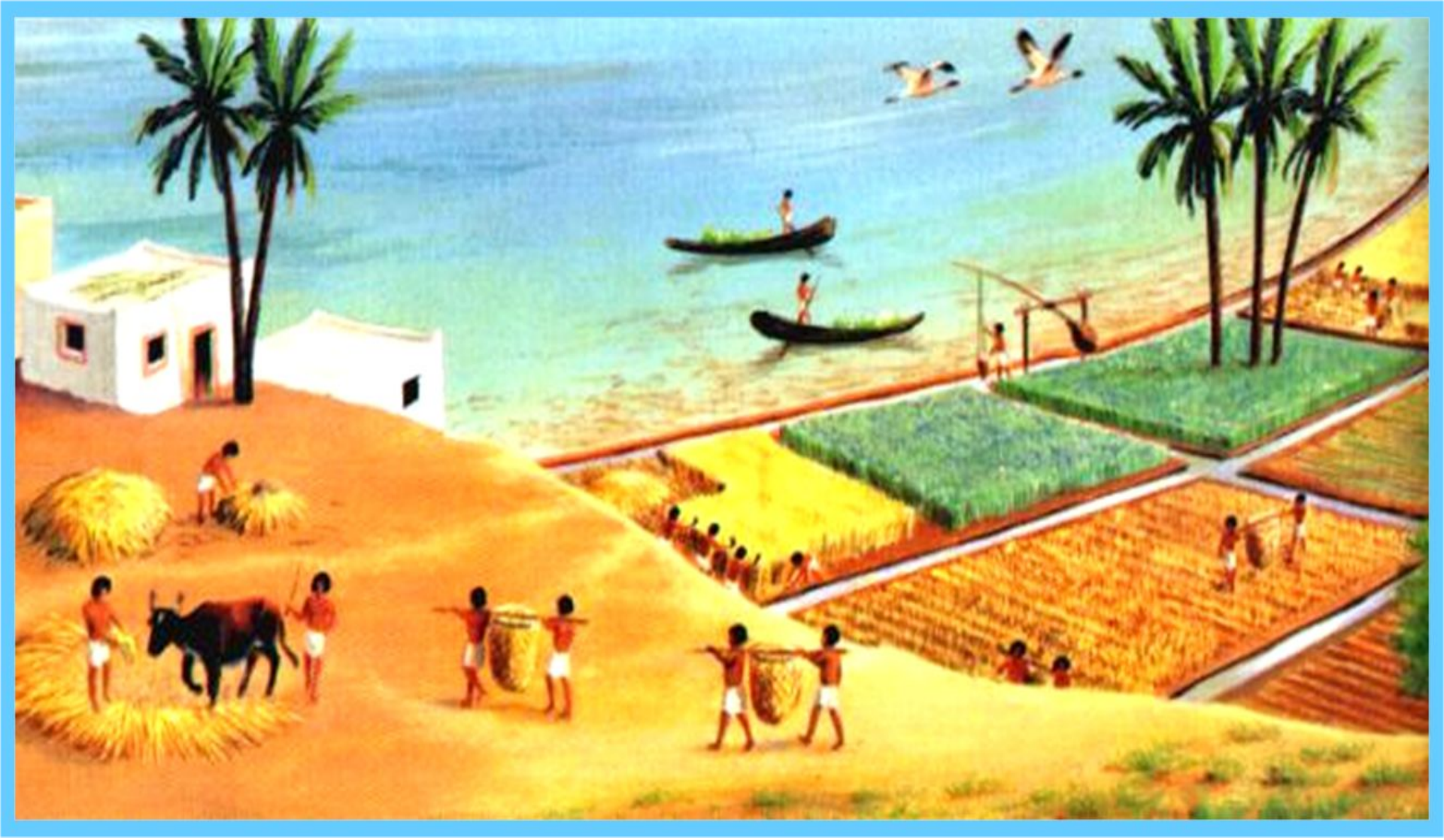

- Какое было основное занятие жителей Египта?

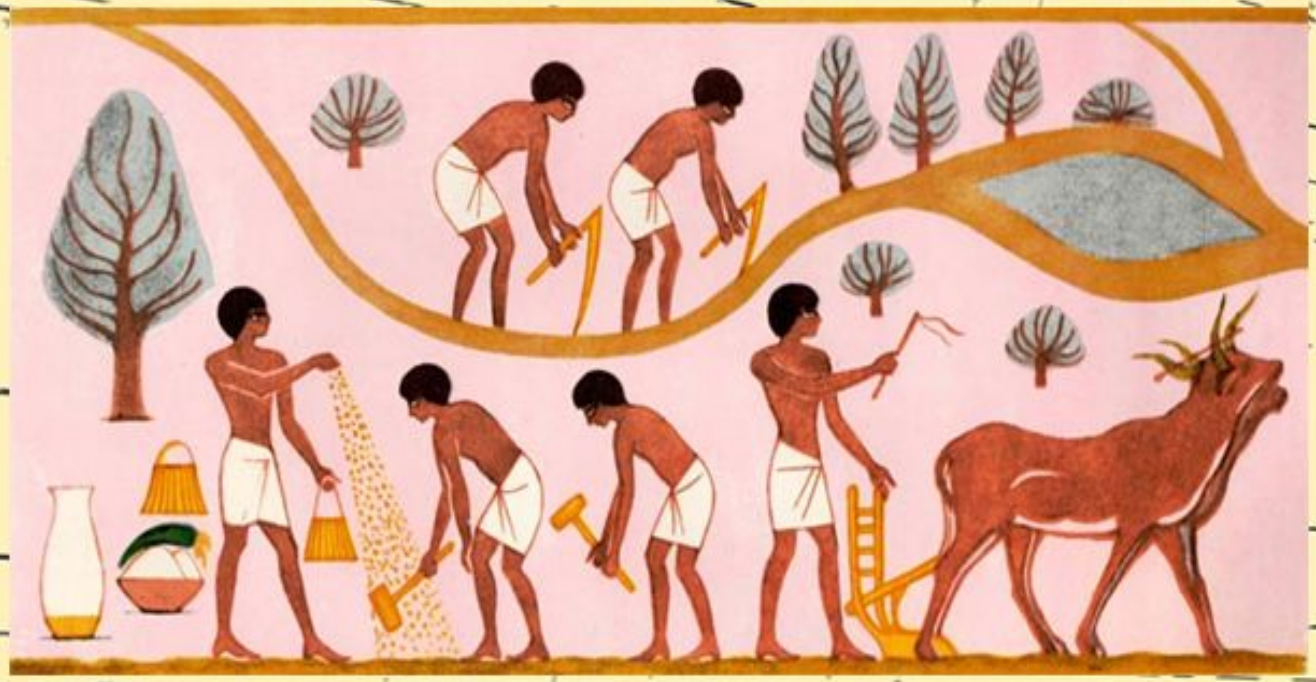

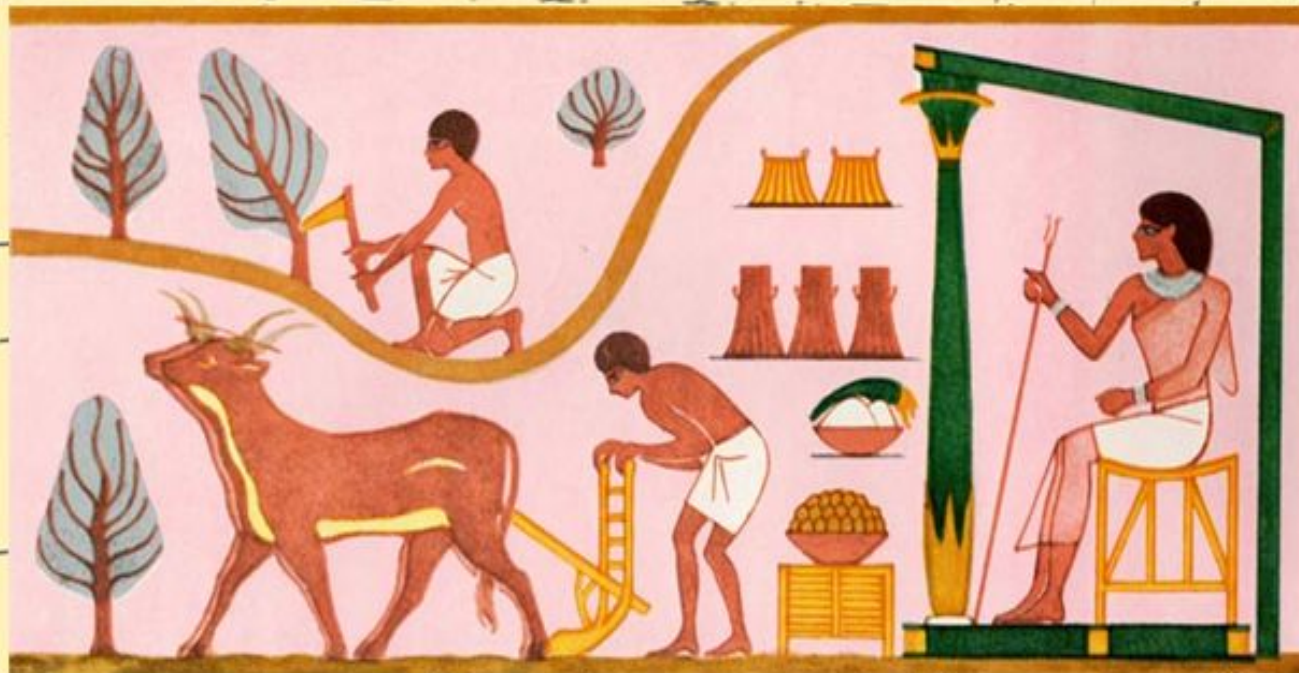

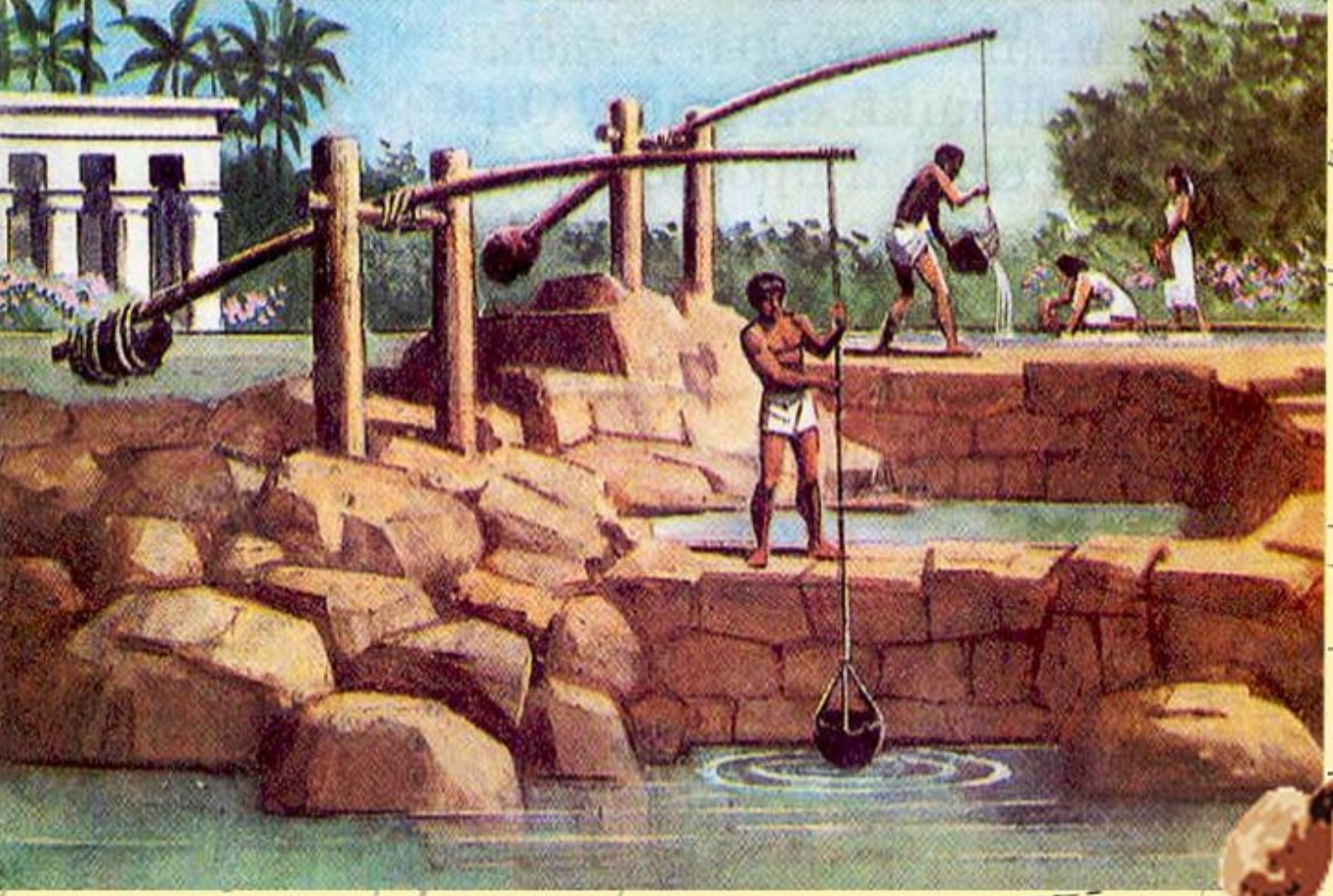

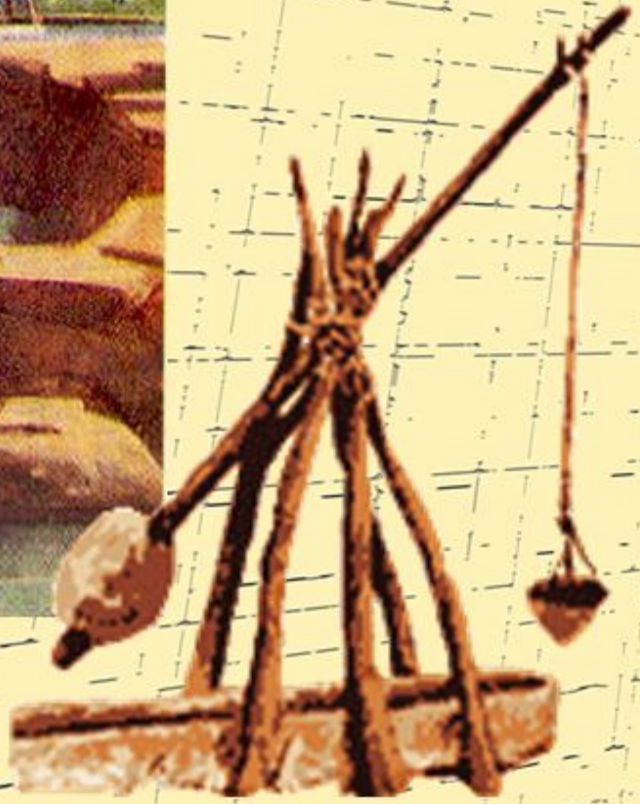

Ознакомьтесь с трудом земледельцев на с.38-39 учебника

ШАДУФ

Дом земледельца

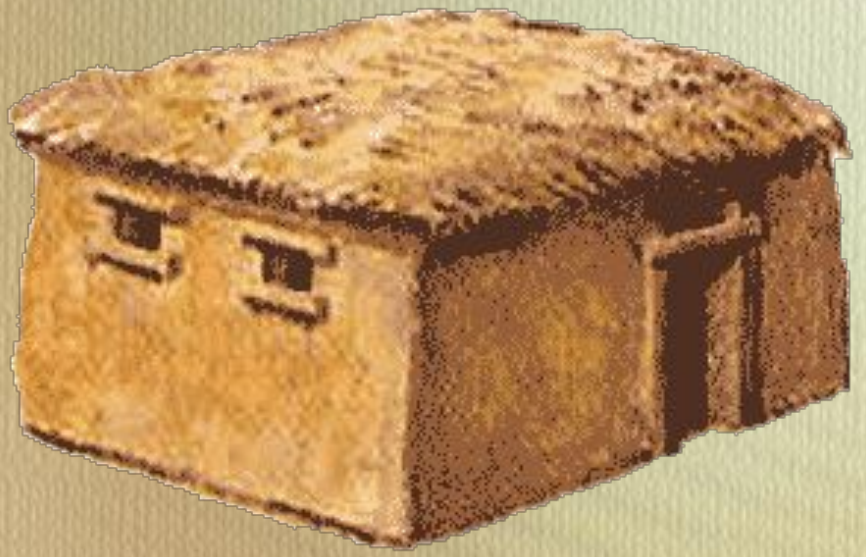

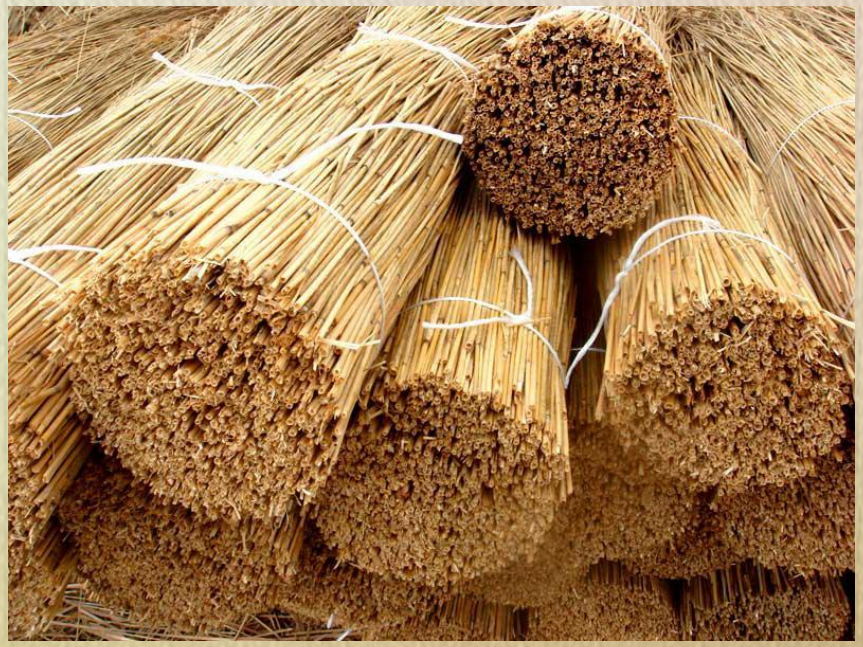

РЕМЁСЛА В ДРЕВНЕМ ЕГИПТЕ

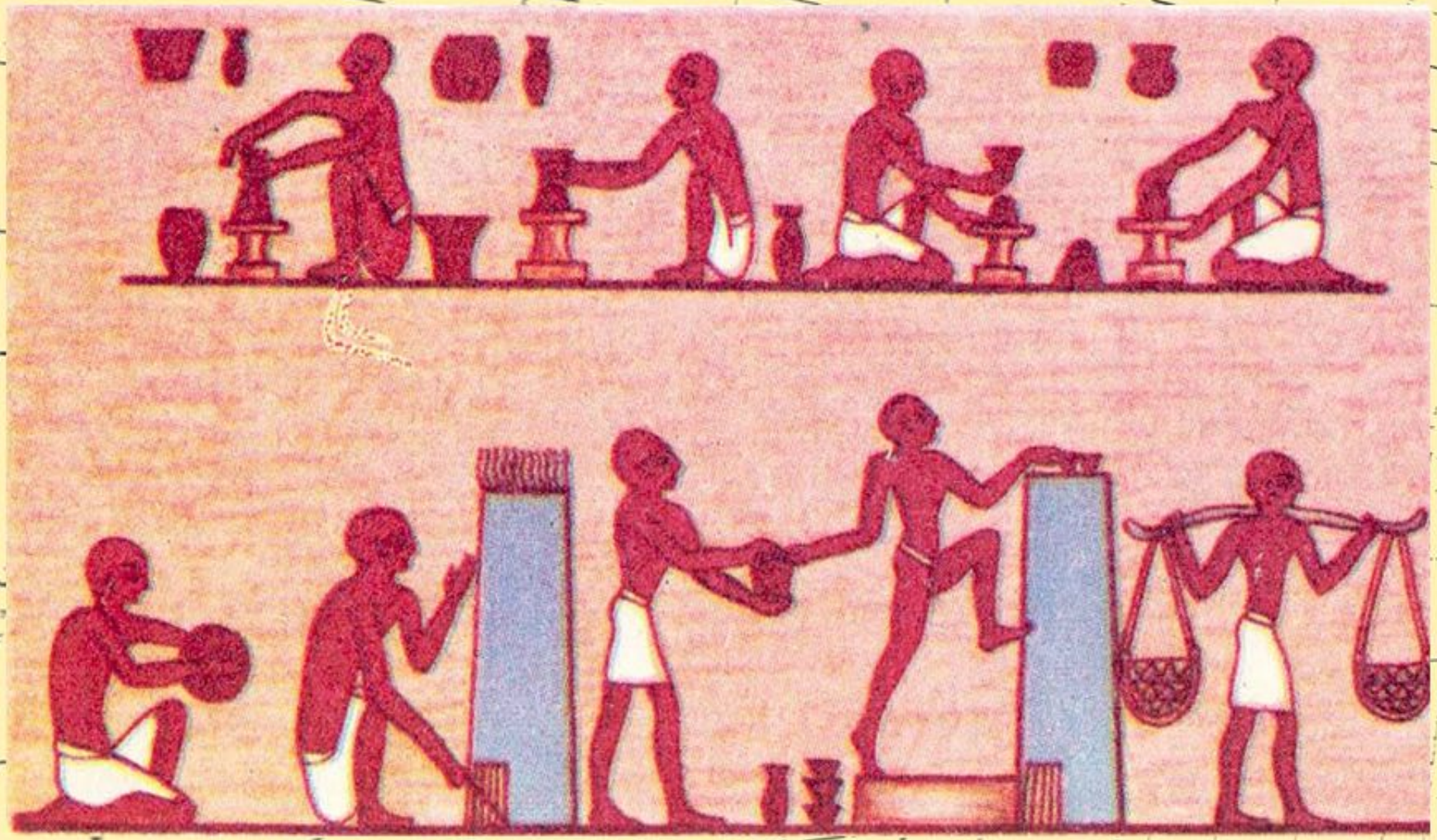

КОРАБЛЕСТРОЕНИЕ И ТОРГОВЛЯ

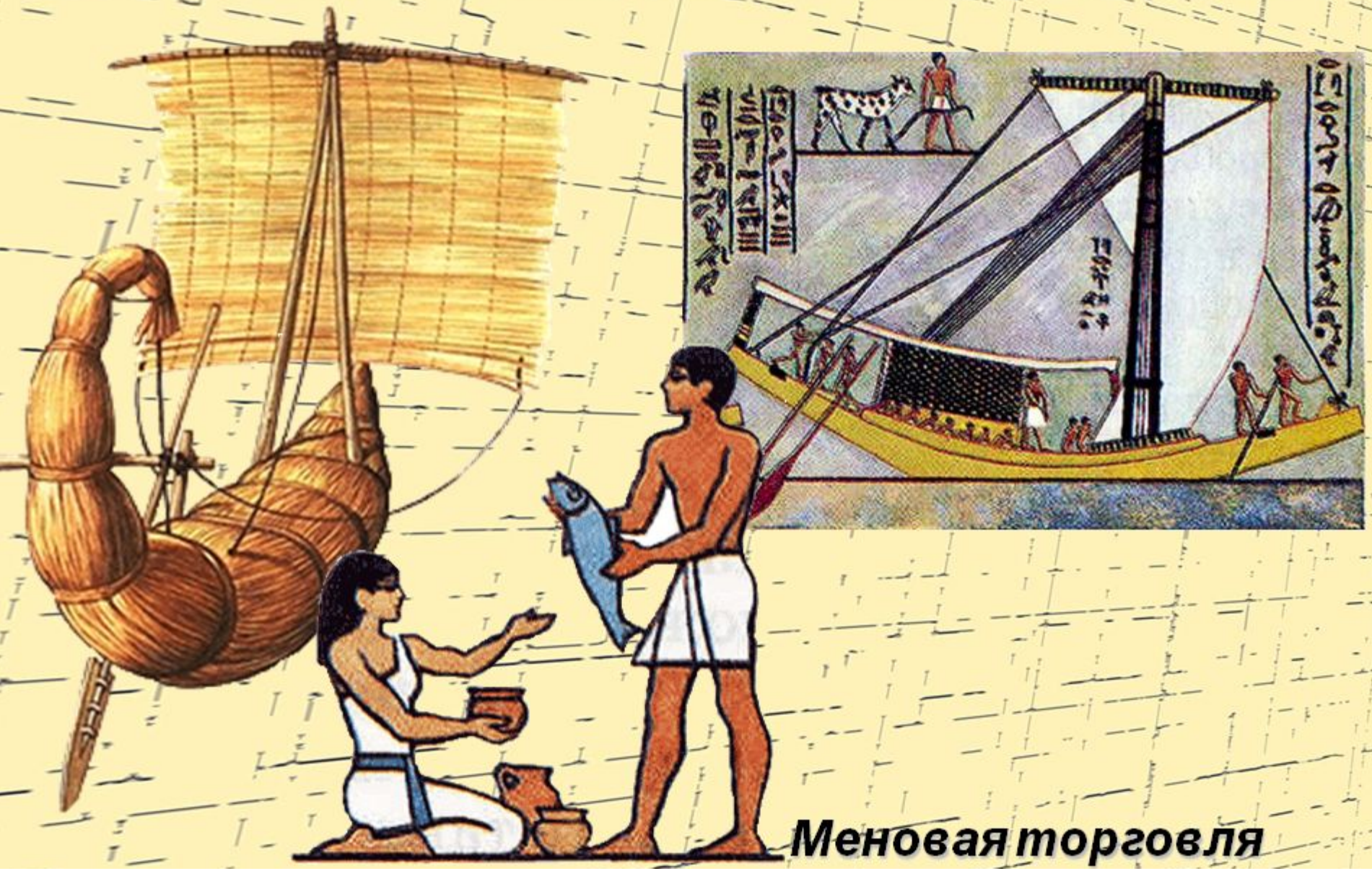

Меновая торговля

ПИСЦЫ

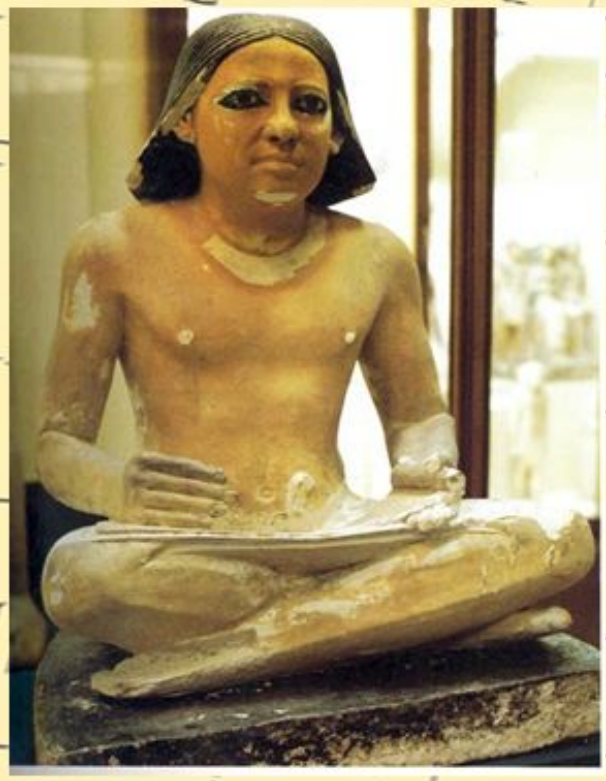

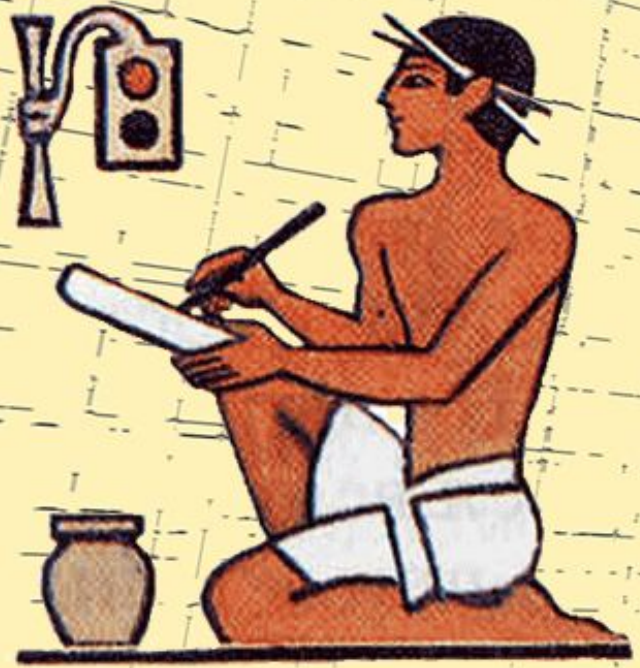

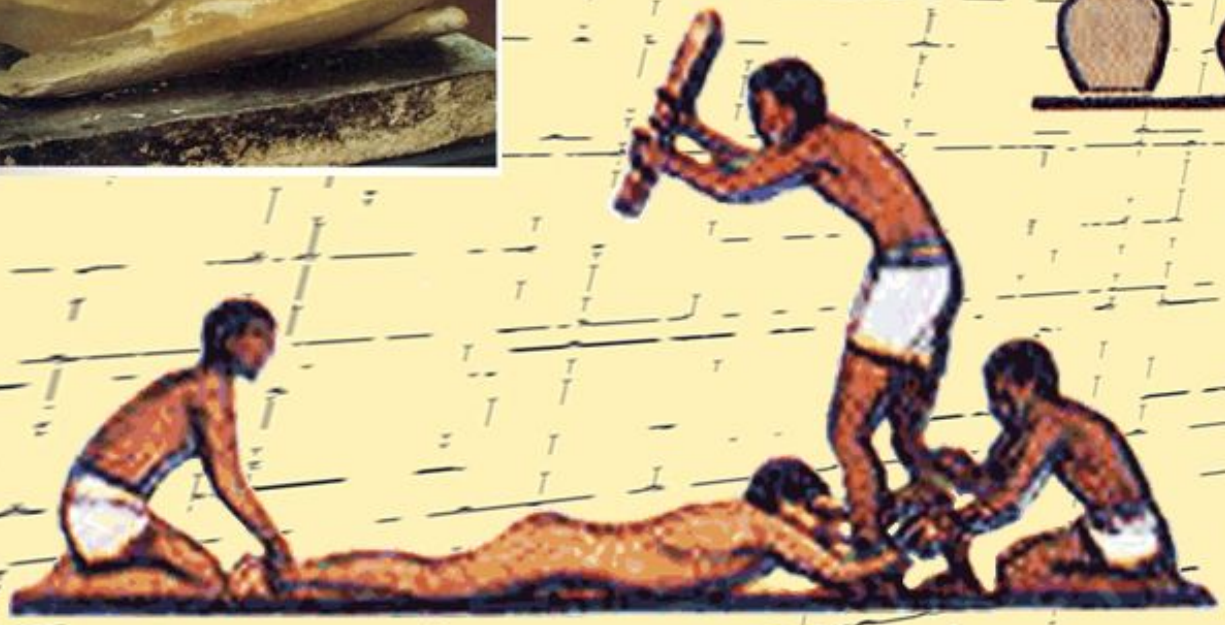

УСАДЬБА ВЕЛЬМОЖИ

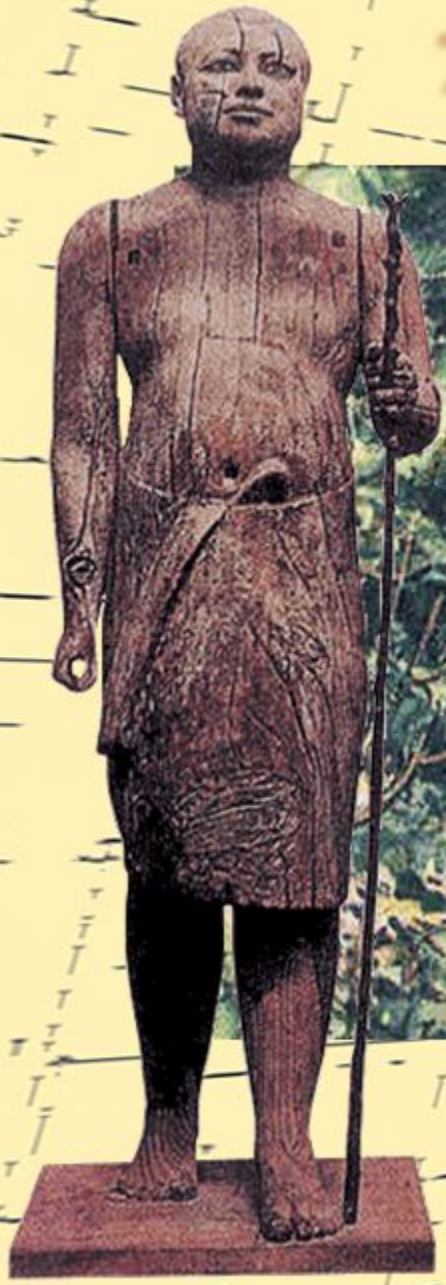

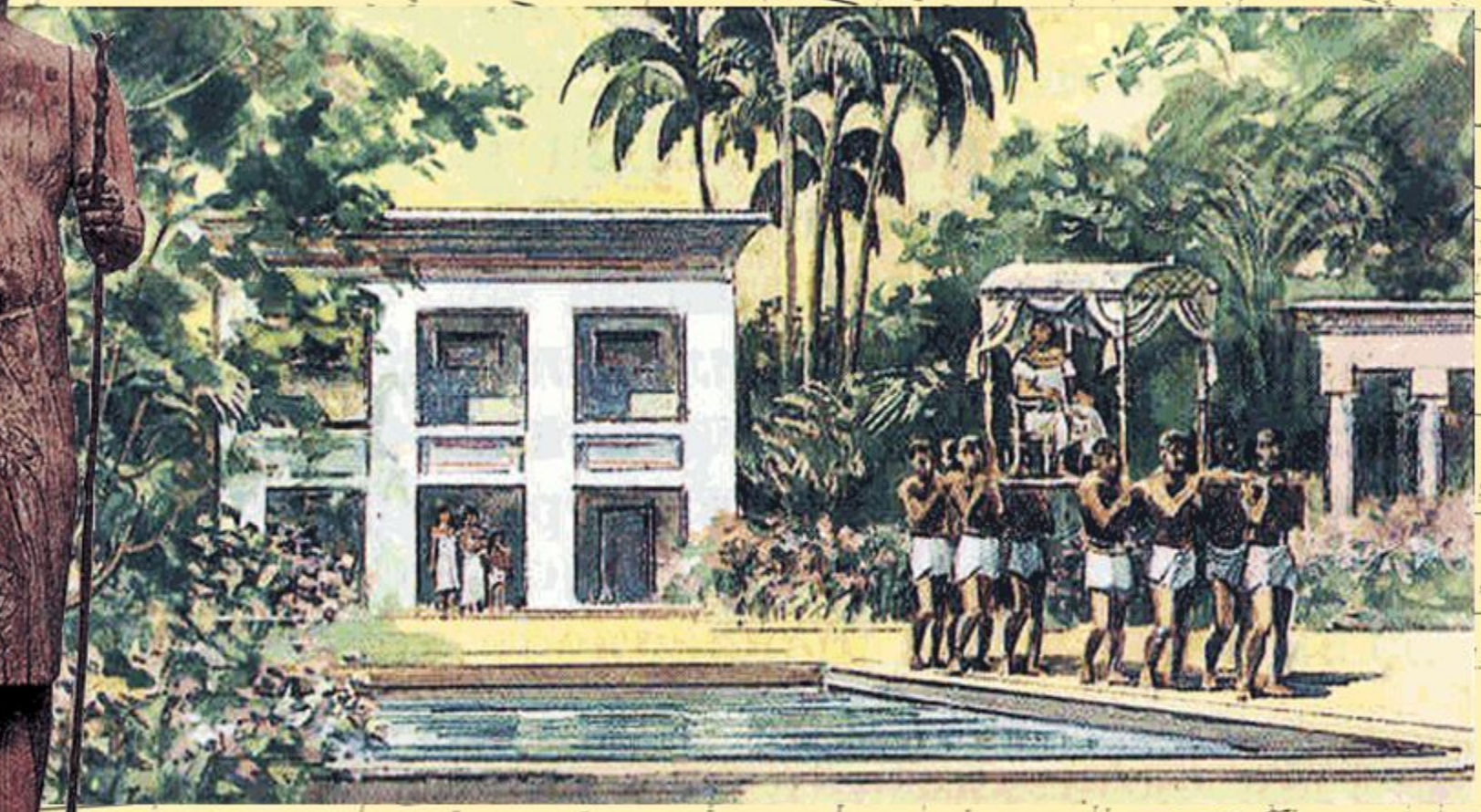

Статуя вельможи

СЛУГИ

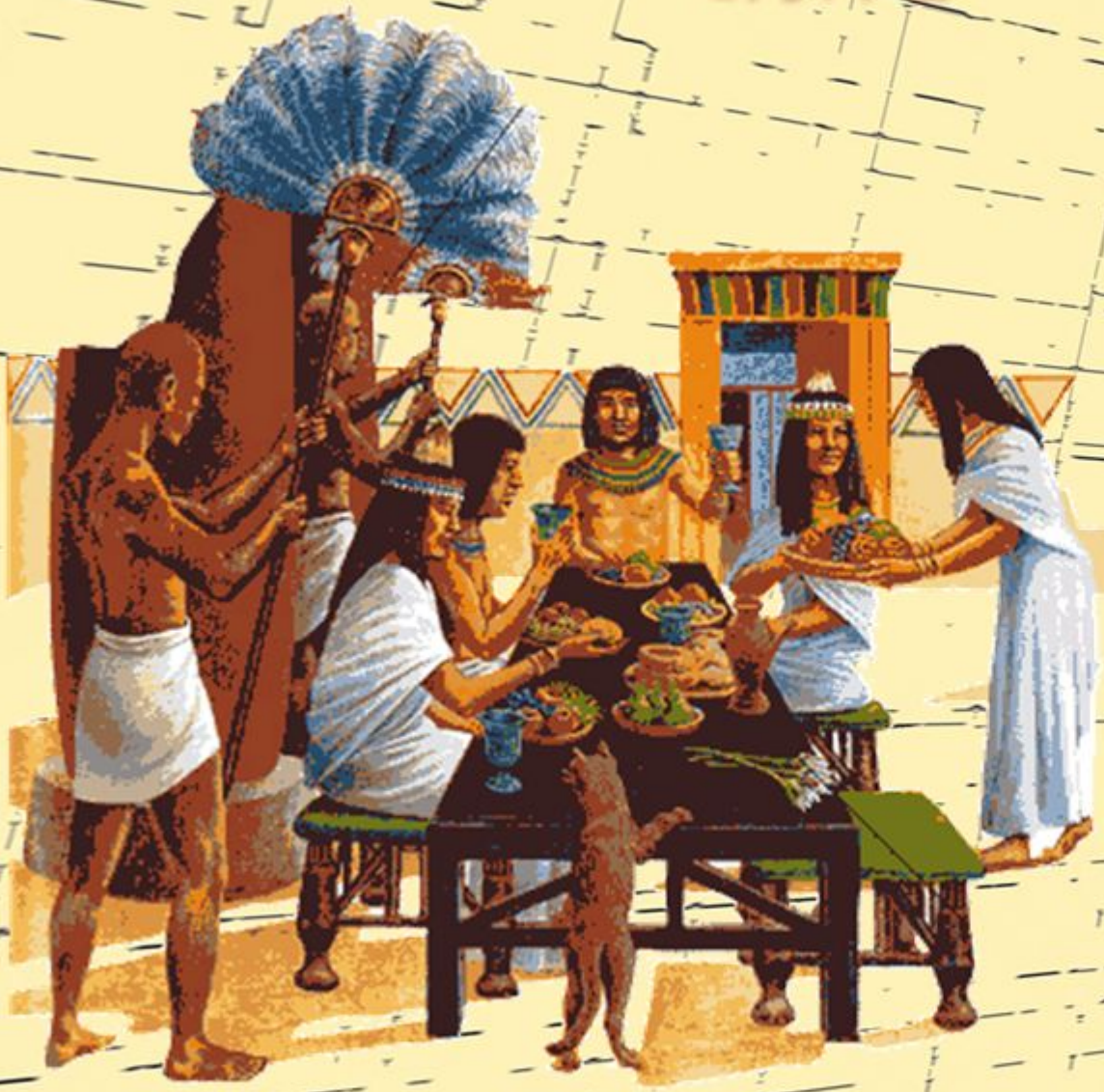

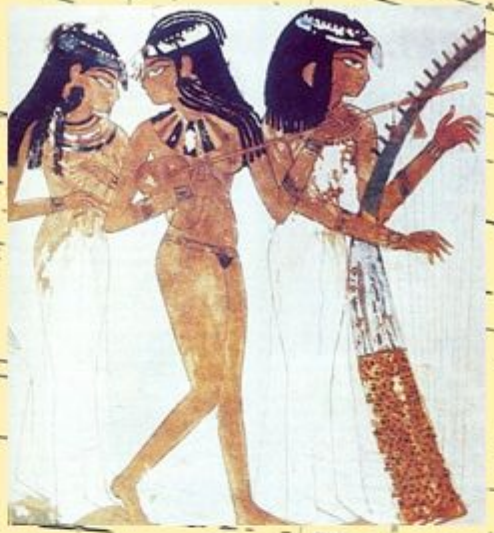

Музыкантши.

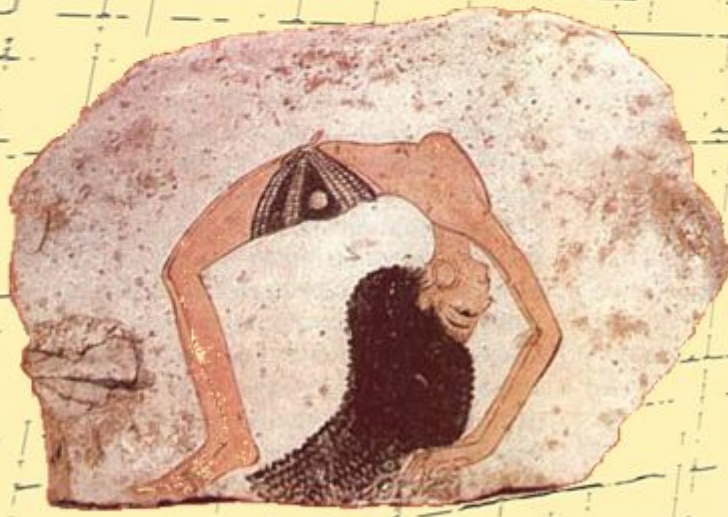

Акробатка

Какие выводы о власти фараона над населением Египта можно сделать из этих слов?

На стене гробницы одного вельможи, занимавшего высокий пост во дворце есть надпись, в которой вельможа с гордостью заявляет, , что фараон ни разу не наказывал его палками

ФАРАОН

ВЕЛЬМОЖИ

ПИСЦЫ

Земледельцы и ремесленники

РАБЫ

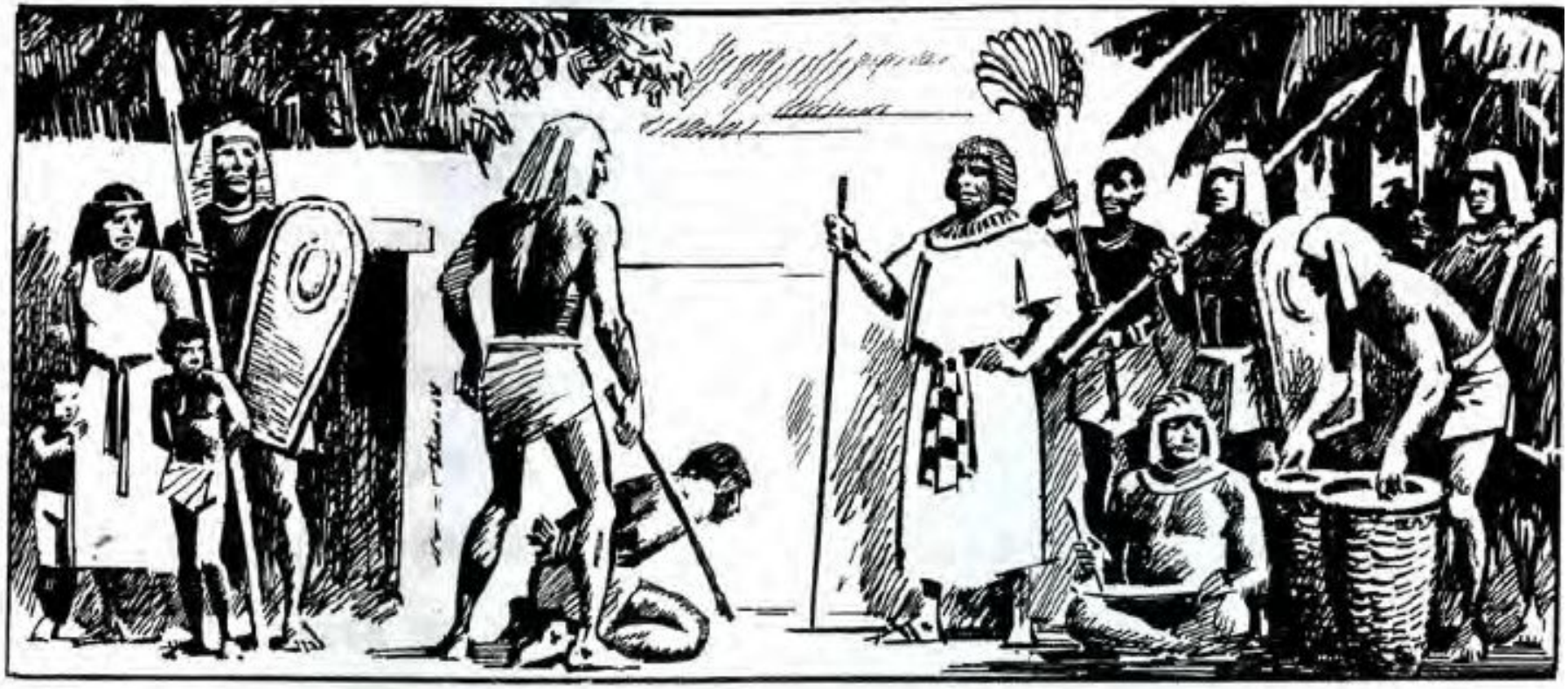

В древнеегипетском тексте сказано: «Горе земледельцу! Он связан, связаны его жена и дети».

Предположите, кто этот египтянин в белых одеждах и с посохом в руке. Что за люди его сопровождают (справа)? Чем занят сидящий на земле человек со скрещёнными ногами? Справа от него изображены две пустые корзины: чем они будут наполнены? Кого и почему поставили на колени (в центре)? Кто эта женщина с детьми (слева)? Почему происходящее стало для земледельца горем?

Домашнее задание

Прочитать параграф 7-8

*Рисунок на тему «Жители Древнего Египта»

*Сообщение о пище Древних Египтян

* К началу следующего урока в мини-группе подготовить сценку о жизни Древних Египтян