Семей қаласындағы Абай театры

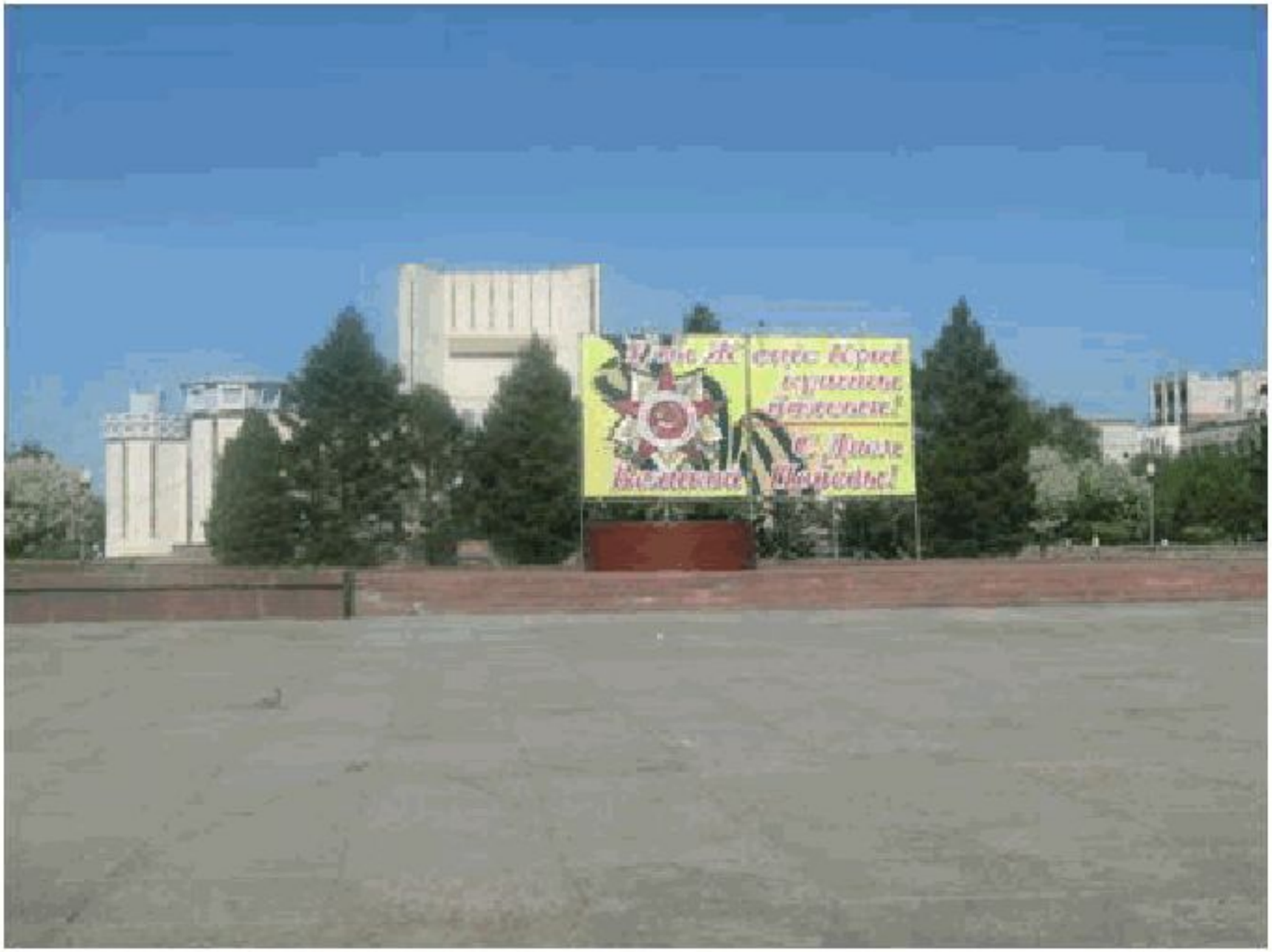

Ұлы Қытай қорғаны

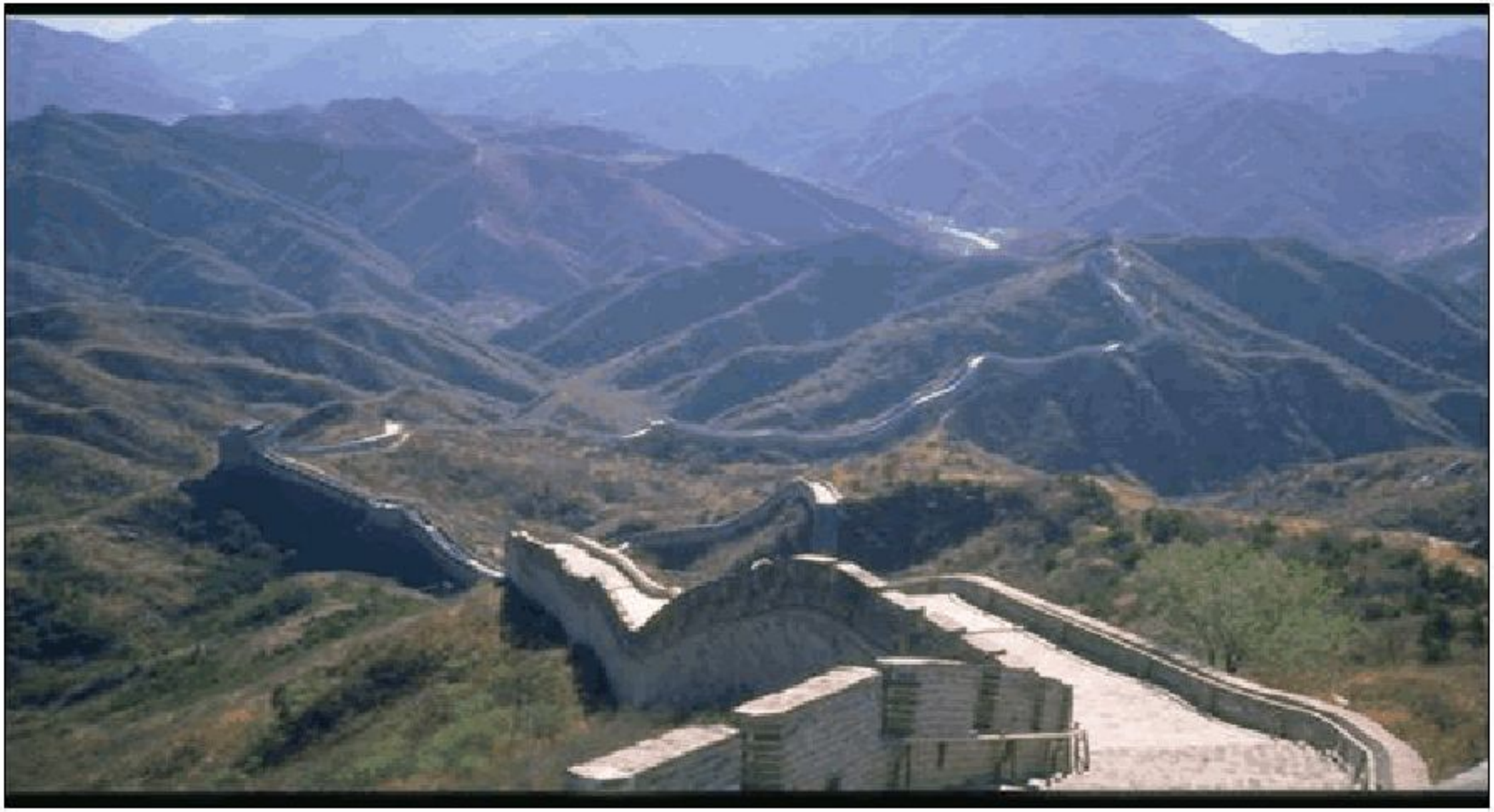

Ежелгі грек заманындағы Акрополь

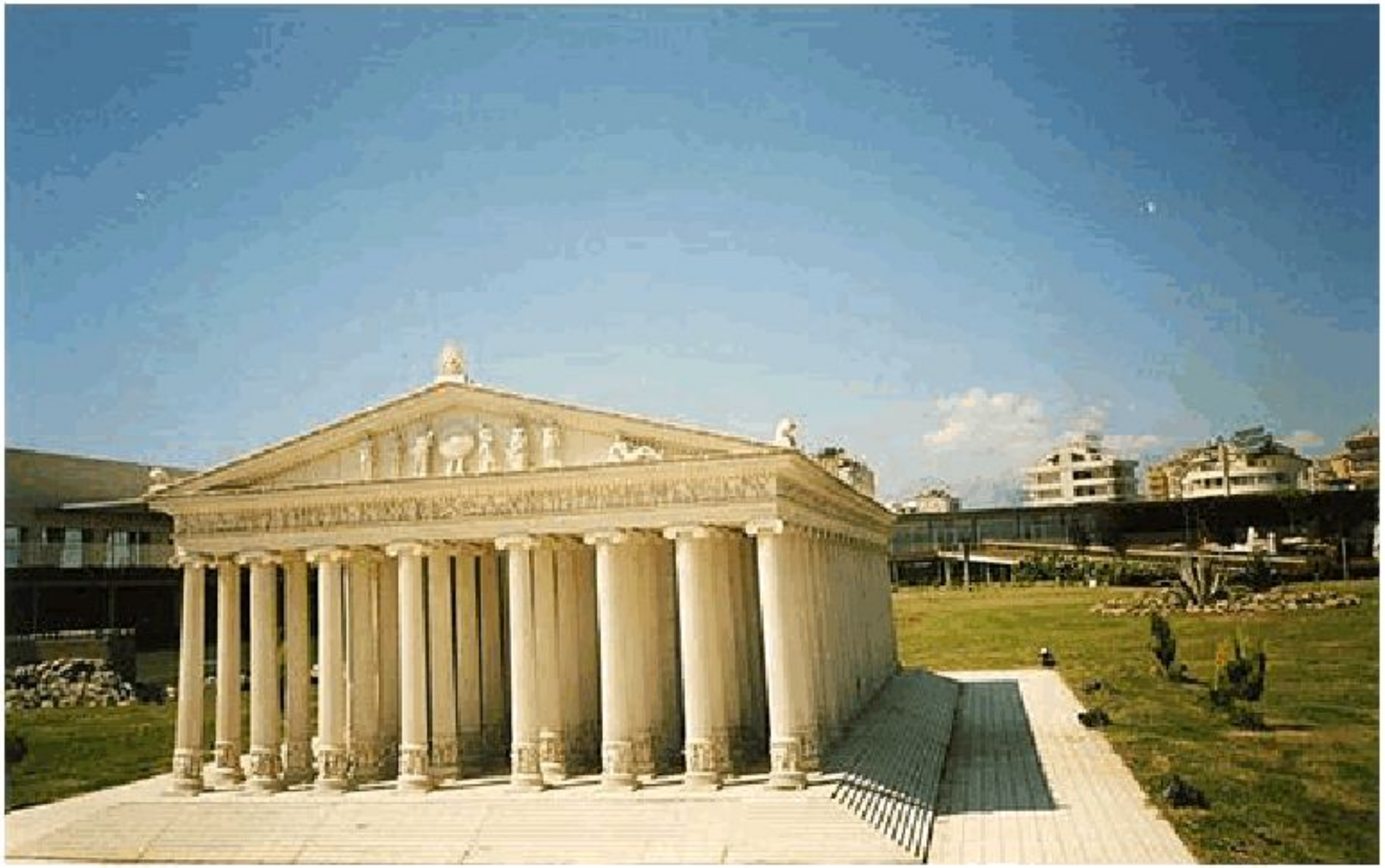

Мәскеудегі Кремль

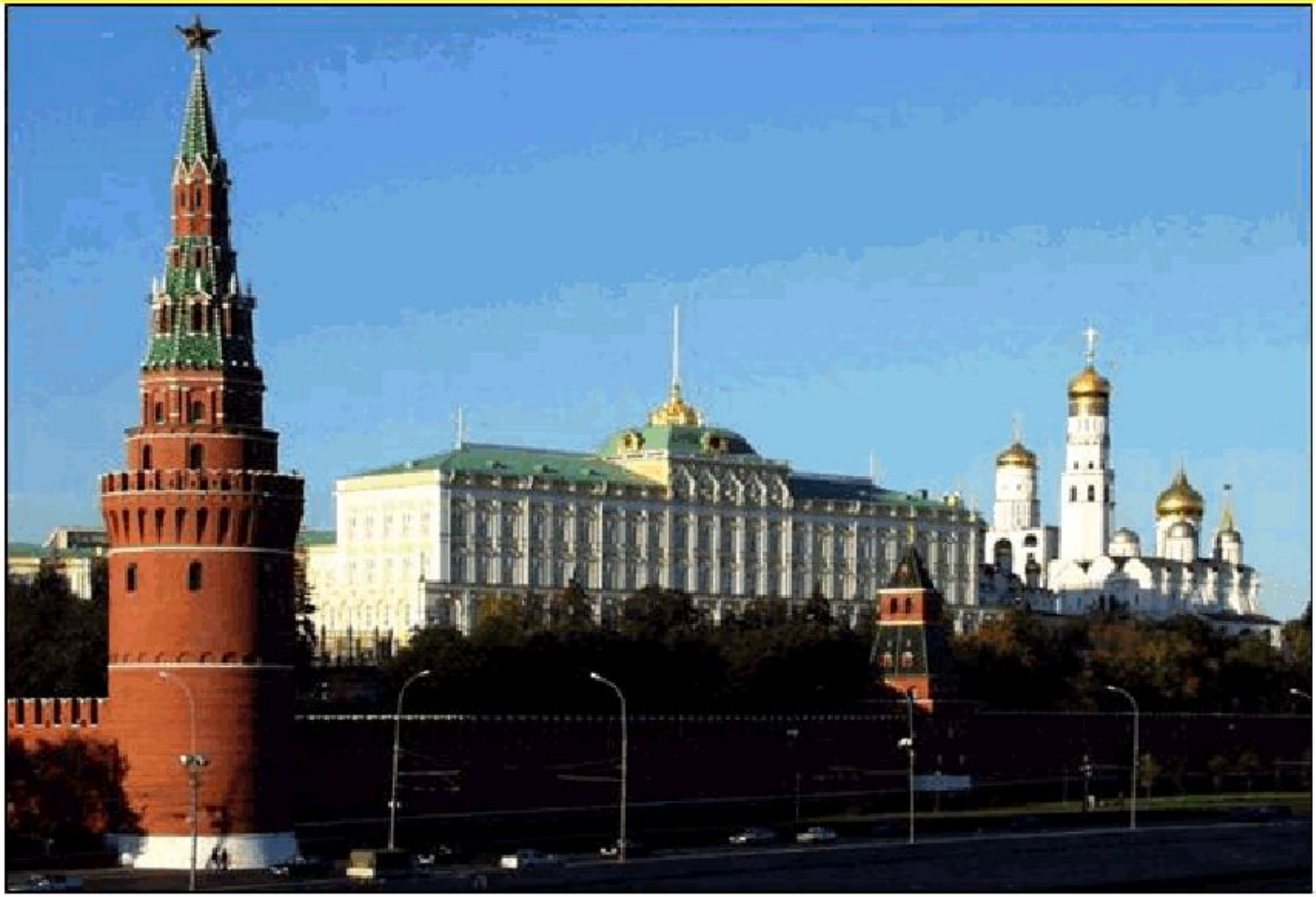

Нью-Йорк қаласы

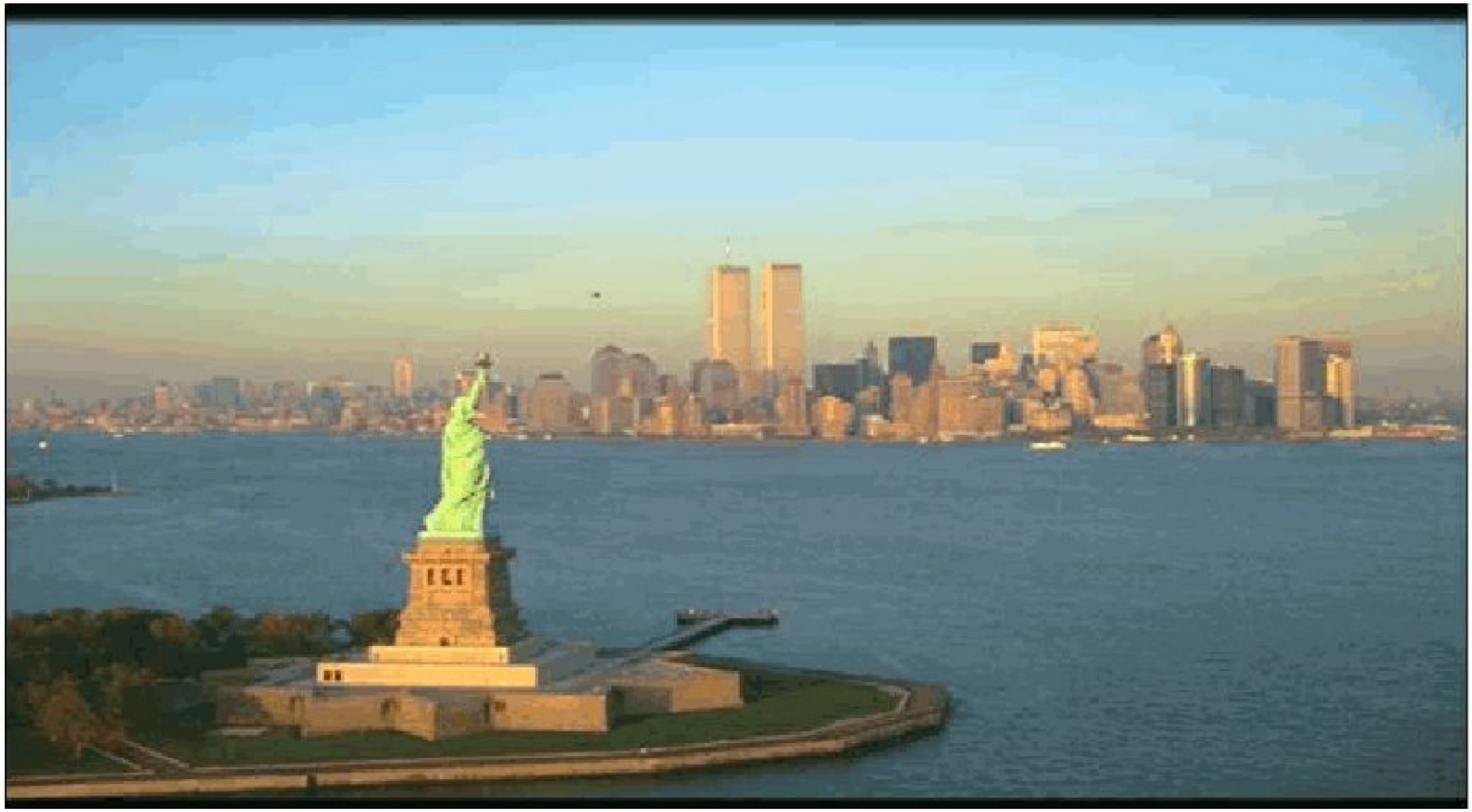

Сан Францискодағы аспалы көпір

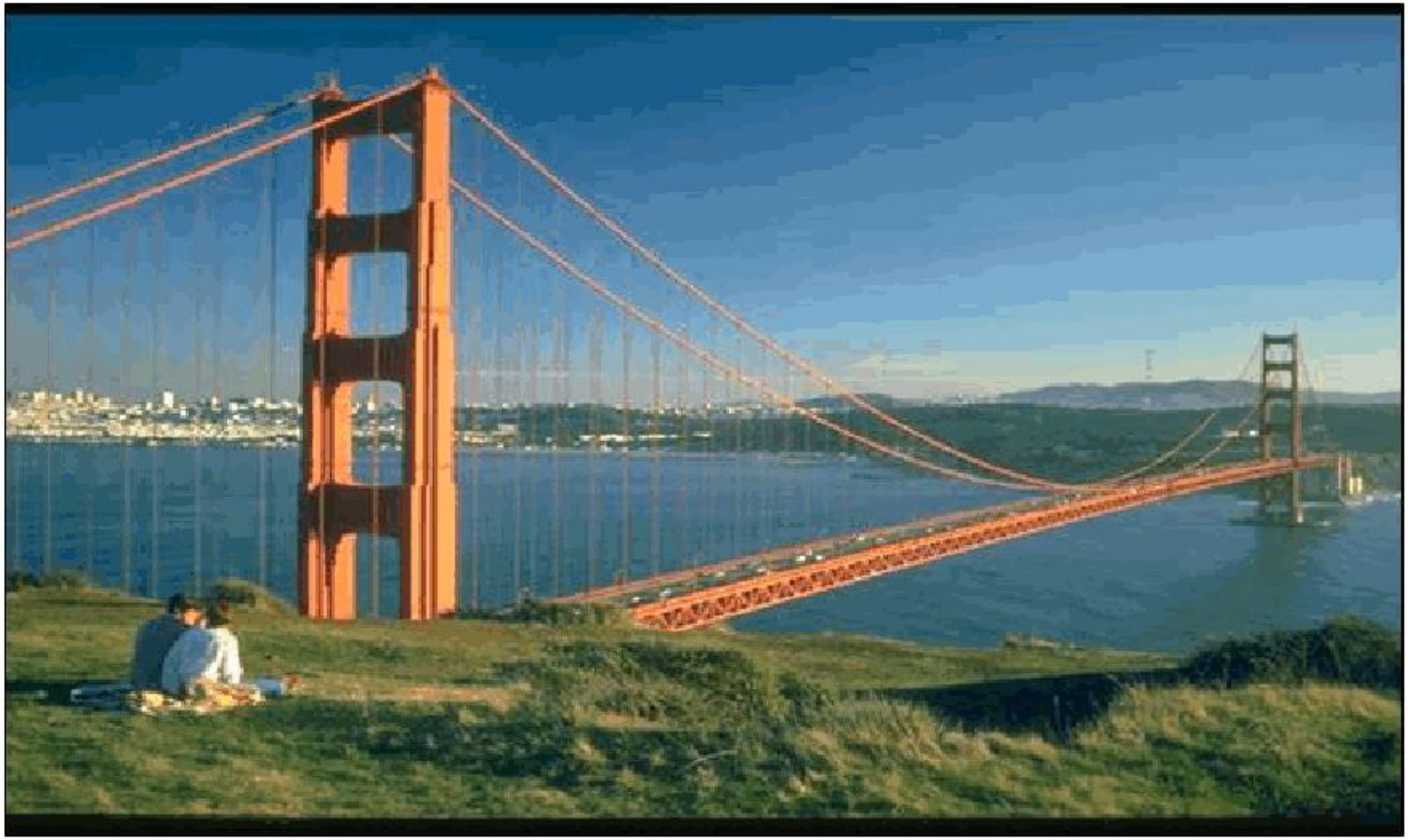

Тапсырма №1. **Бұл суреттерде бейнеленген дүниелерді қандай өнер түрі біріктіреді?**

Жауап:

Тақырып:
Сәулет өнері ескерткіштері

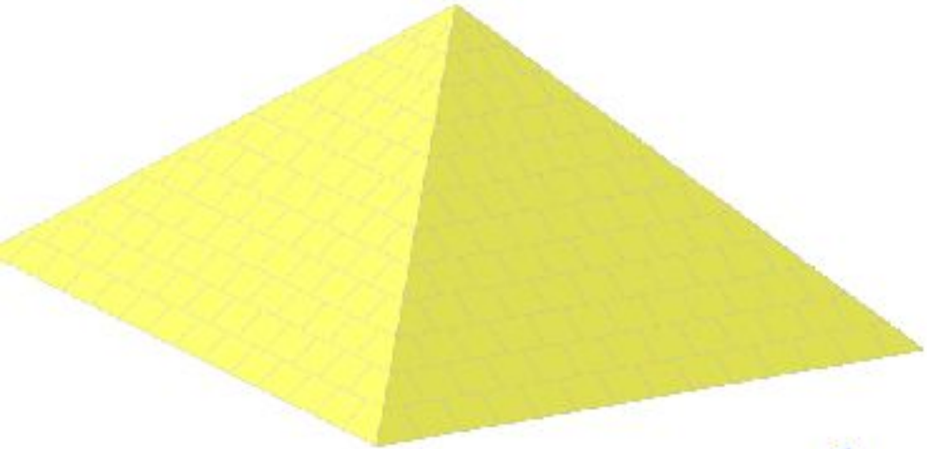

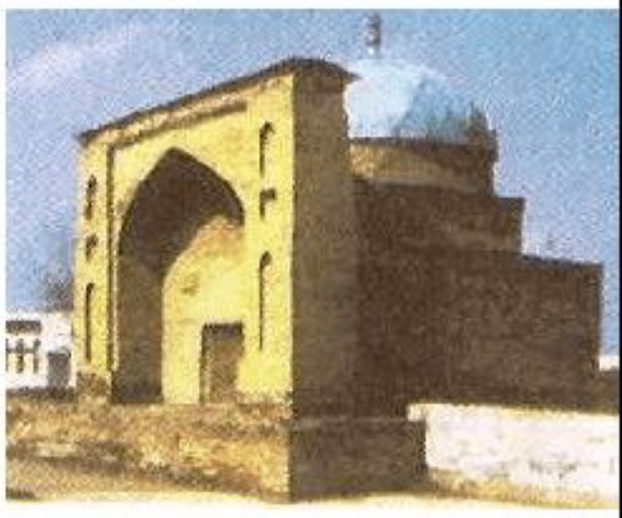

1.

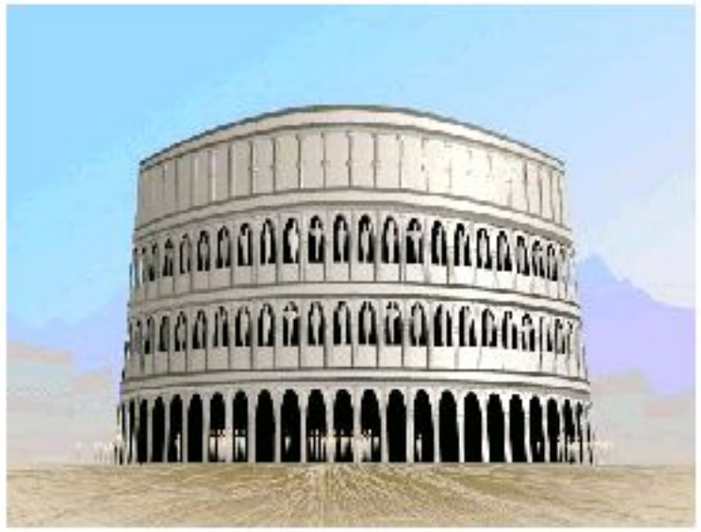

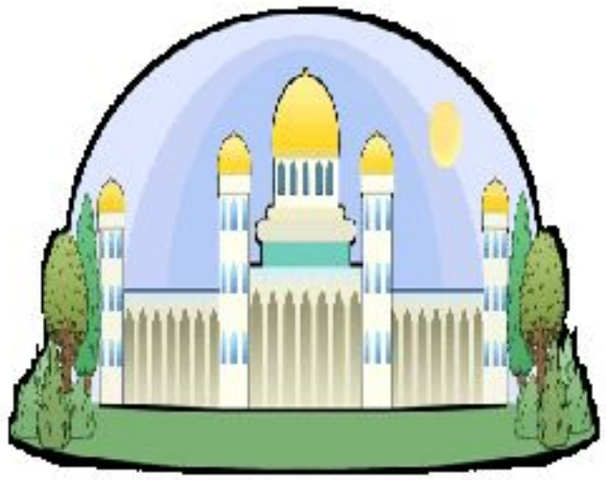

Ежелгі заманғы құрылыстар.
2. **Ортағасырлық сәулет өнері.**
3. **Қазіргі заманғы сәулет өнері.**

Топқа бөліну. Мұғалім 1, 2, 3, 4 сандары бойынша санайды. Әрбір оқушы мұғалім атаған санына сәйкес топқа барады

Әрбір топ өздеріне атау таңдап, топ капитанын сайлауы керек

1-топ

2-топ

3-топ

4- топ

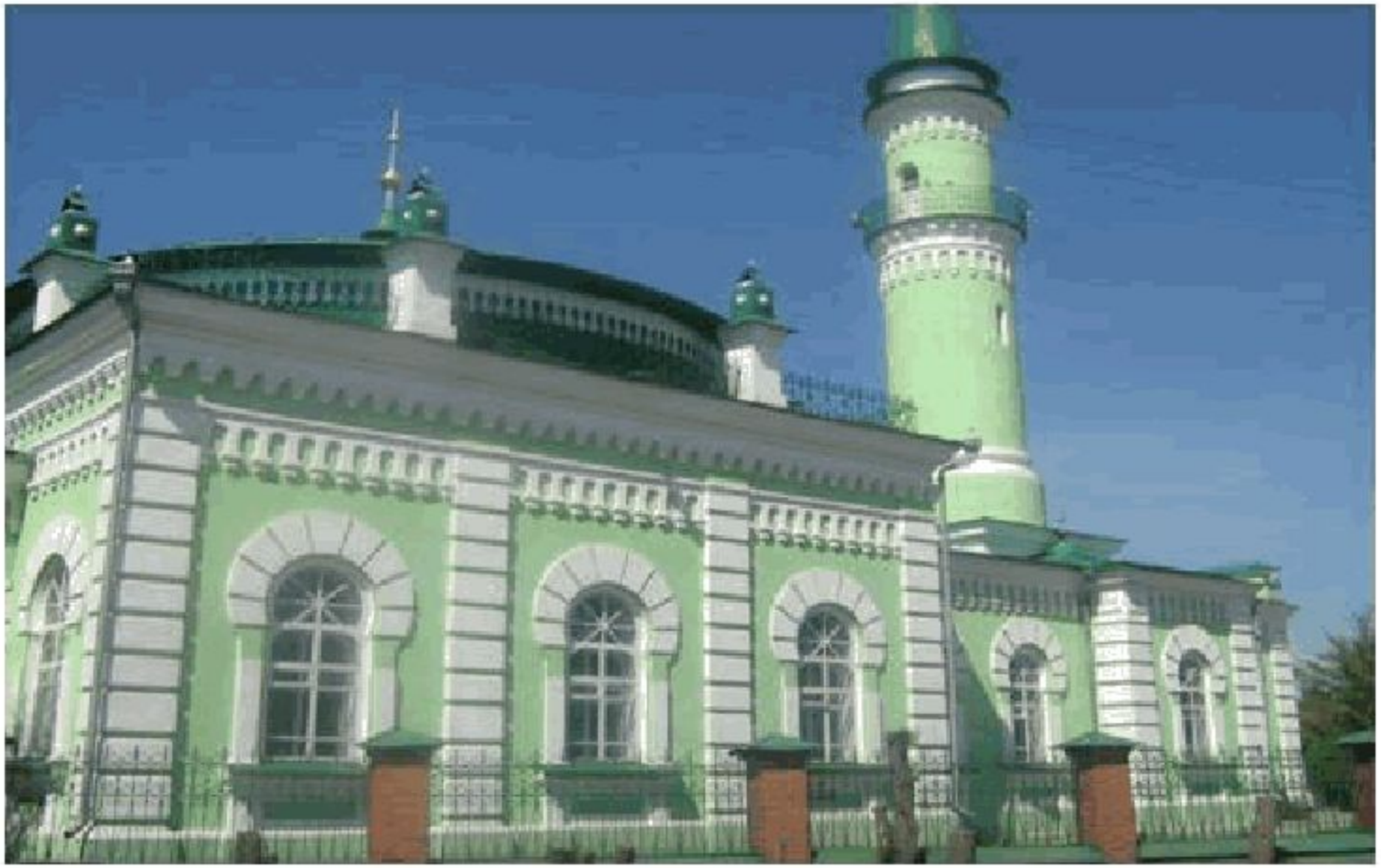

Ұпай сандары

Бұл ғимарат
қай қалада орналасқан?

Мына ғимарат қай қалада орналасқан?

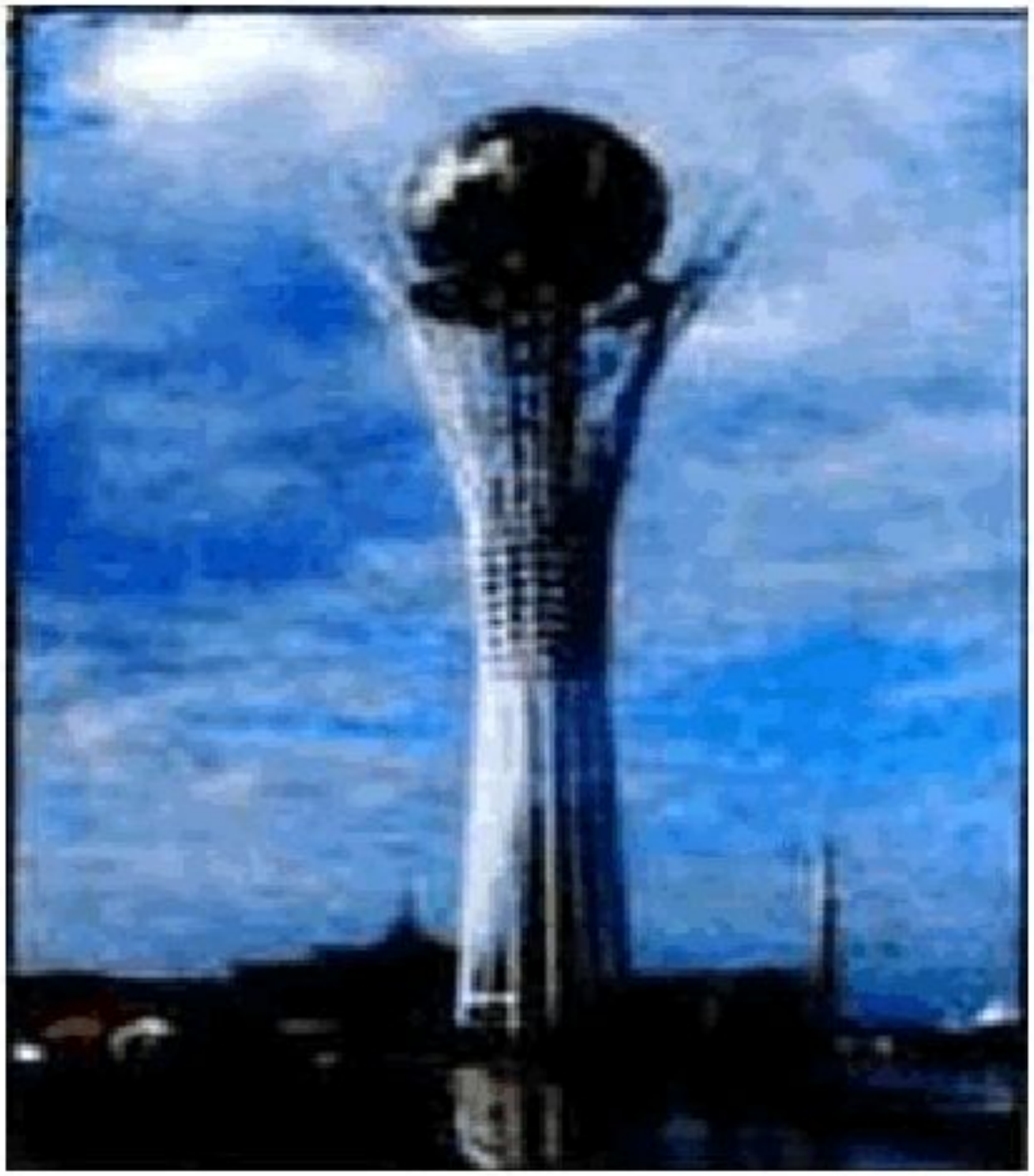

Мына ғимарат қай қалада орналасқан?

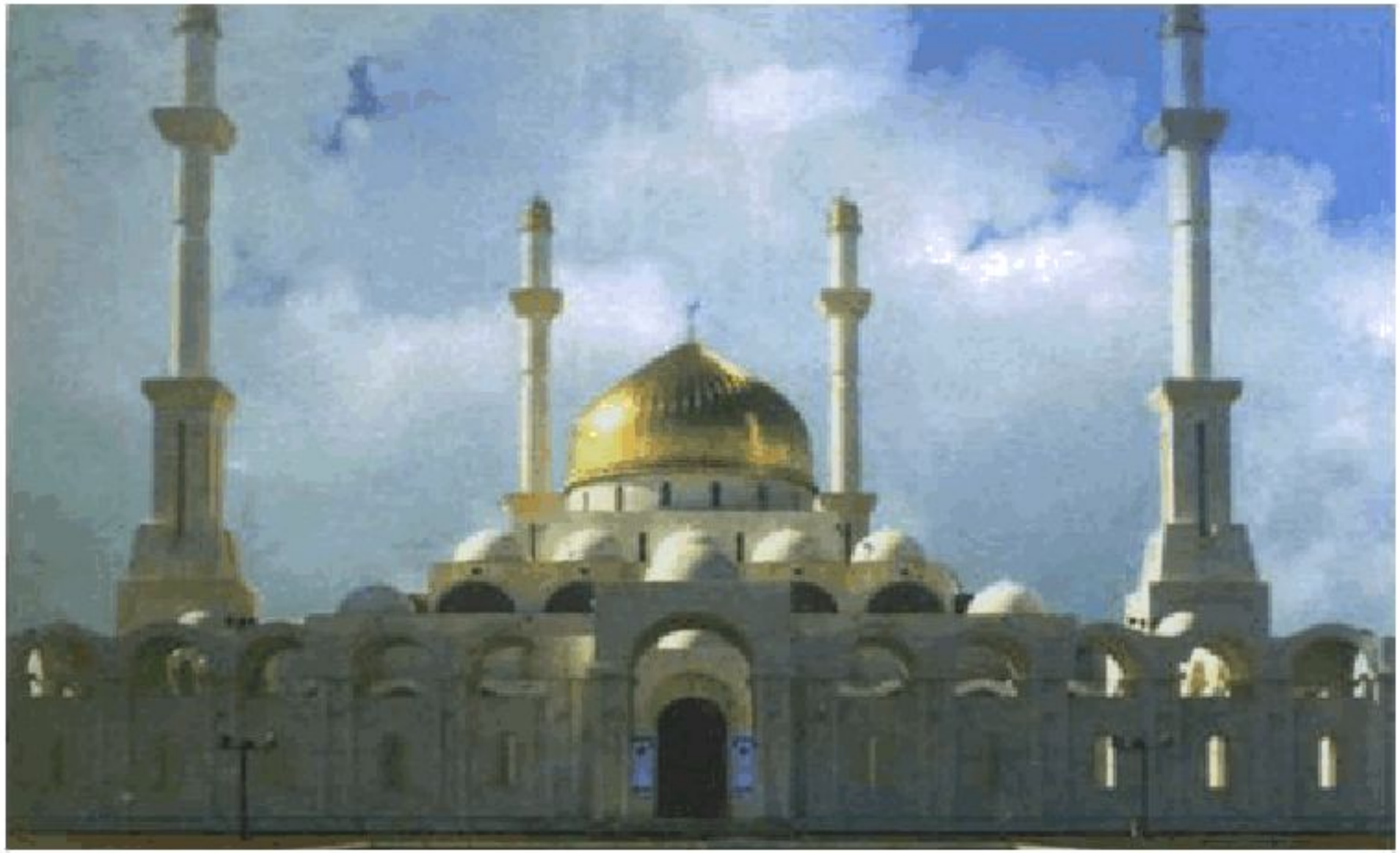

Мына ғимарат қай қалада орналасқан

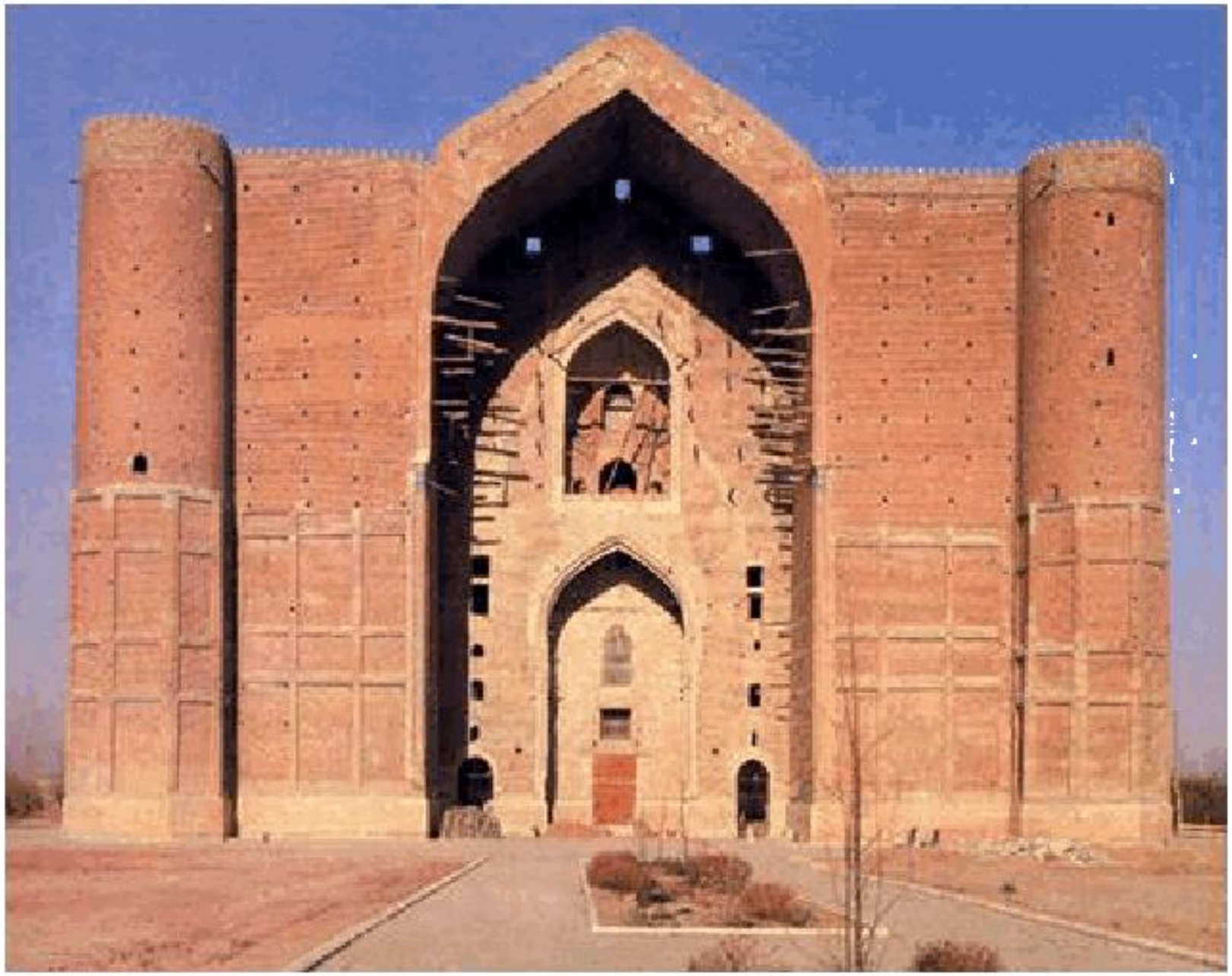

Тапсырма № 2. Топпен жұмыс. Төмендегі сұрақтарға әрбір топ оқулықтың көмегімен дайындалып, жауап беруі керек. Жауап әрбір топтың сұрағы жазылған текше ішіне жазылады?

1-топ

Сәулет өнері дегеніміз не?

2- топ

"Мықтың үйі" дегеніміз не?

3-топ

Үйтас дегеніміз не?

4-топ

Киіз үй қашан пайда болған?

Лашык

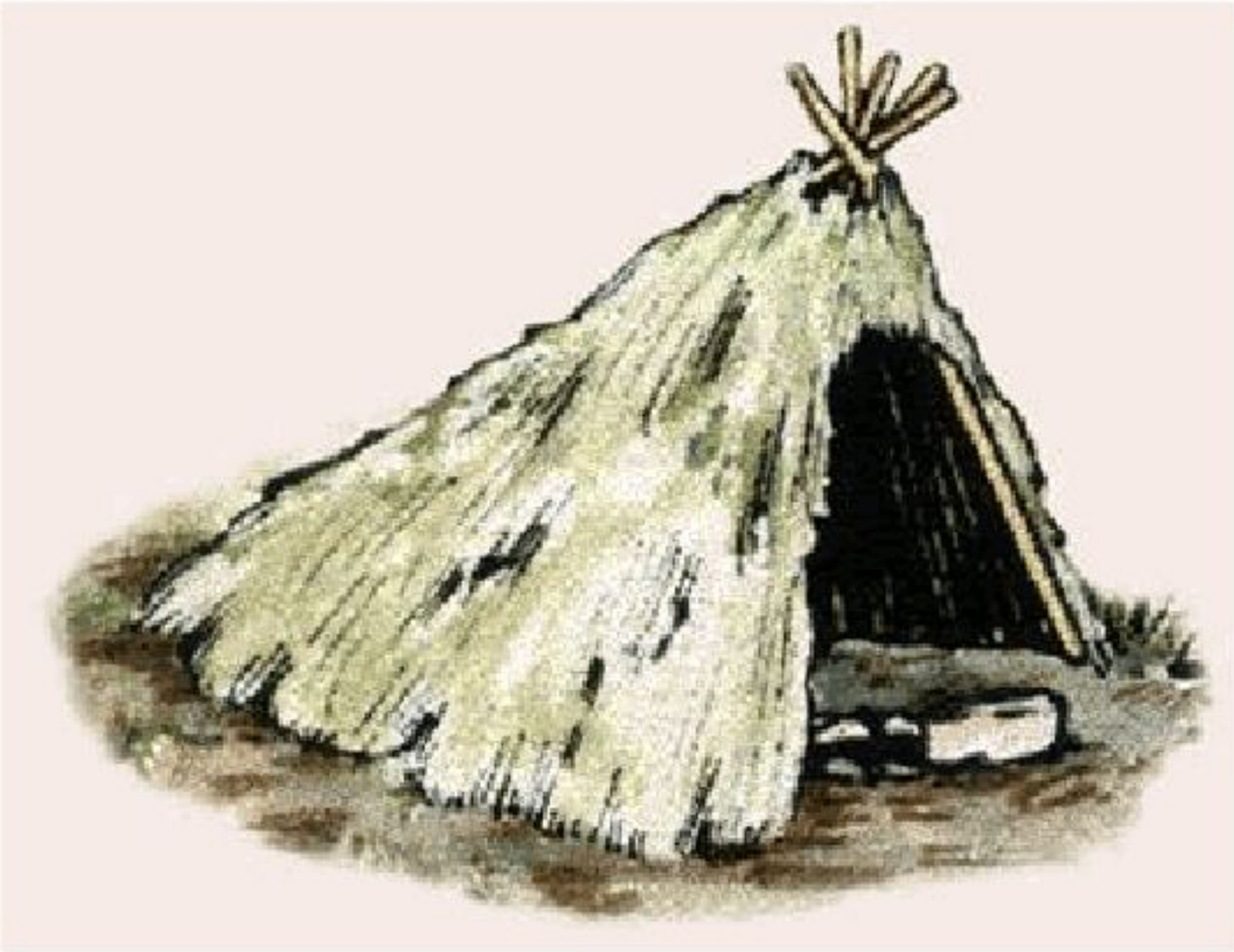

Жертөле үй (қола дәуірі)

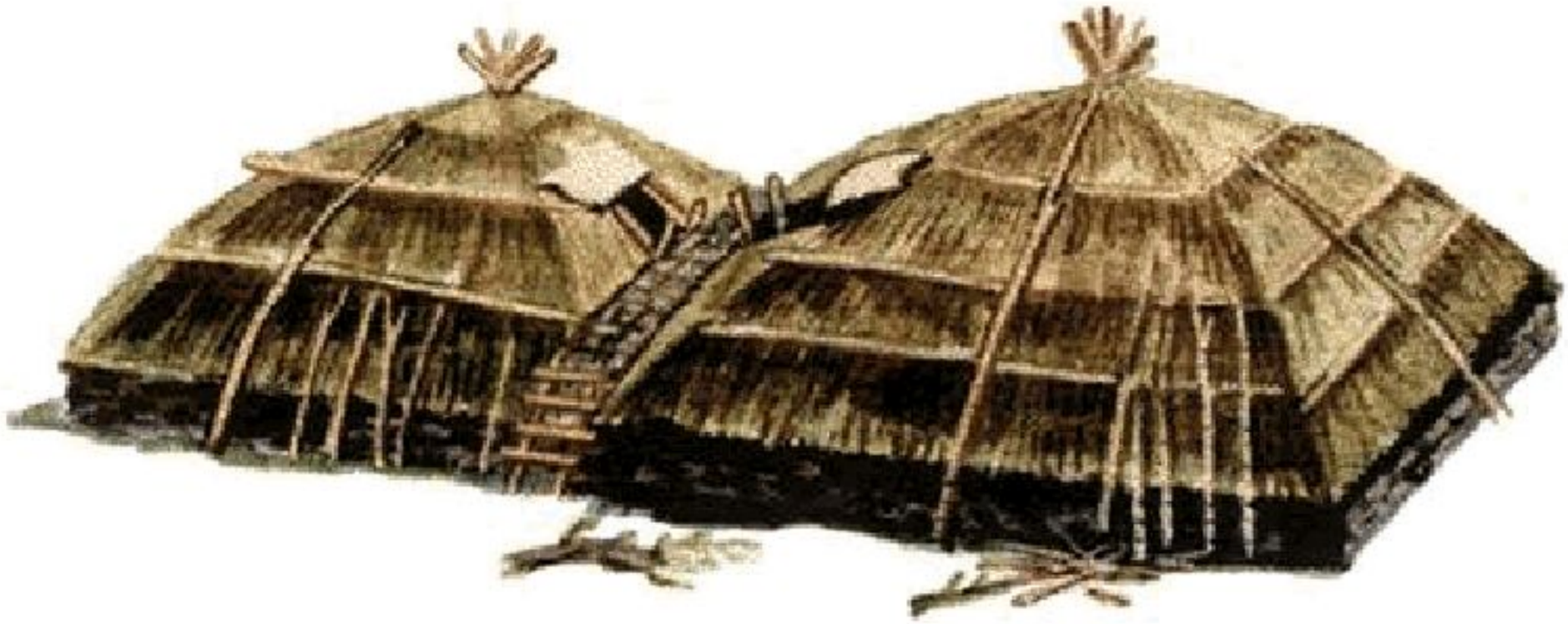

Арба үстіндегі киіз үй

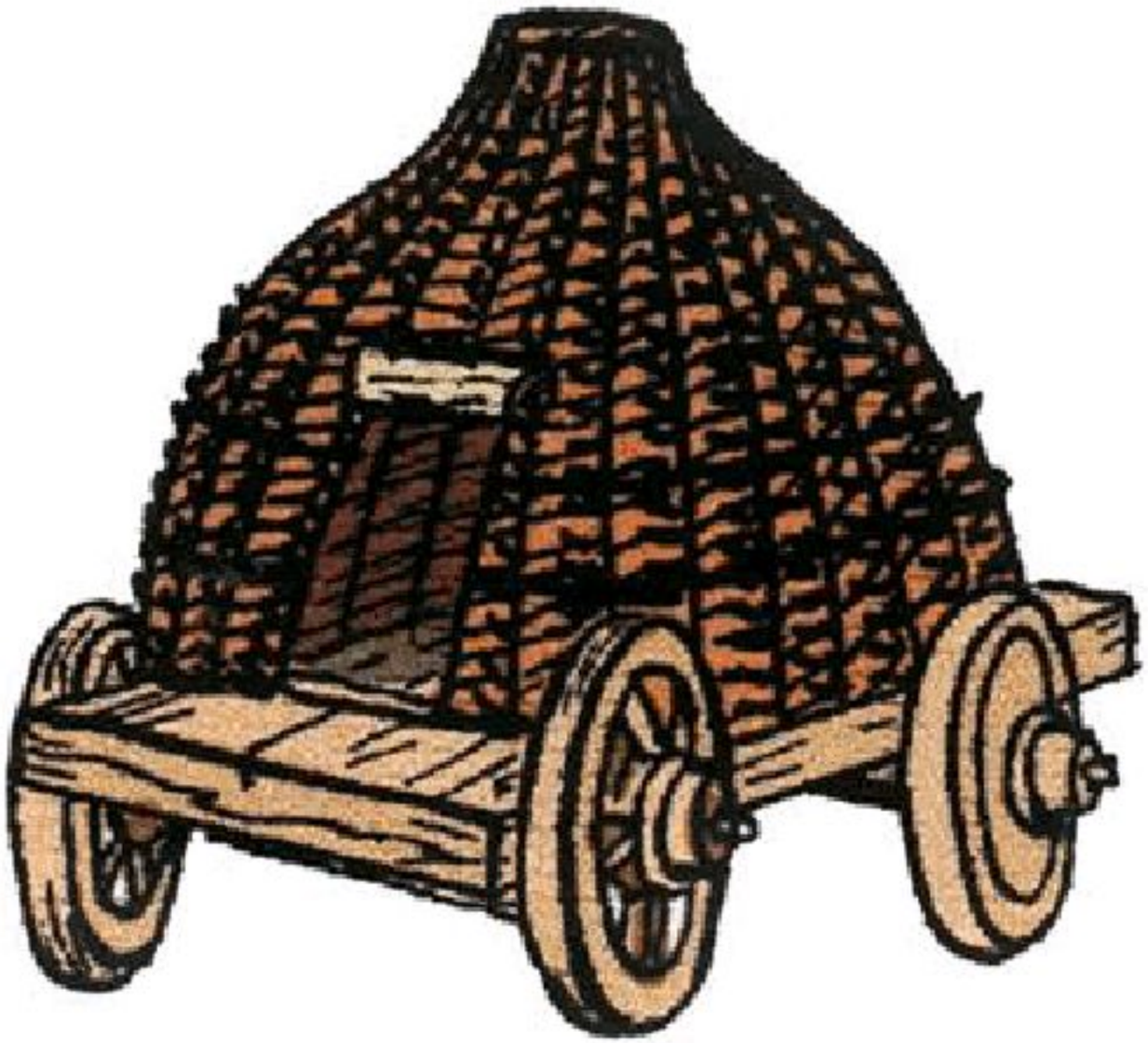

Киіз үй

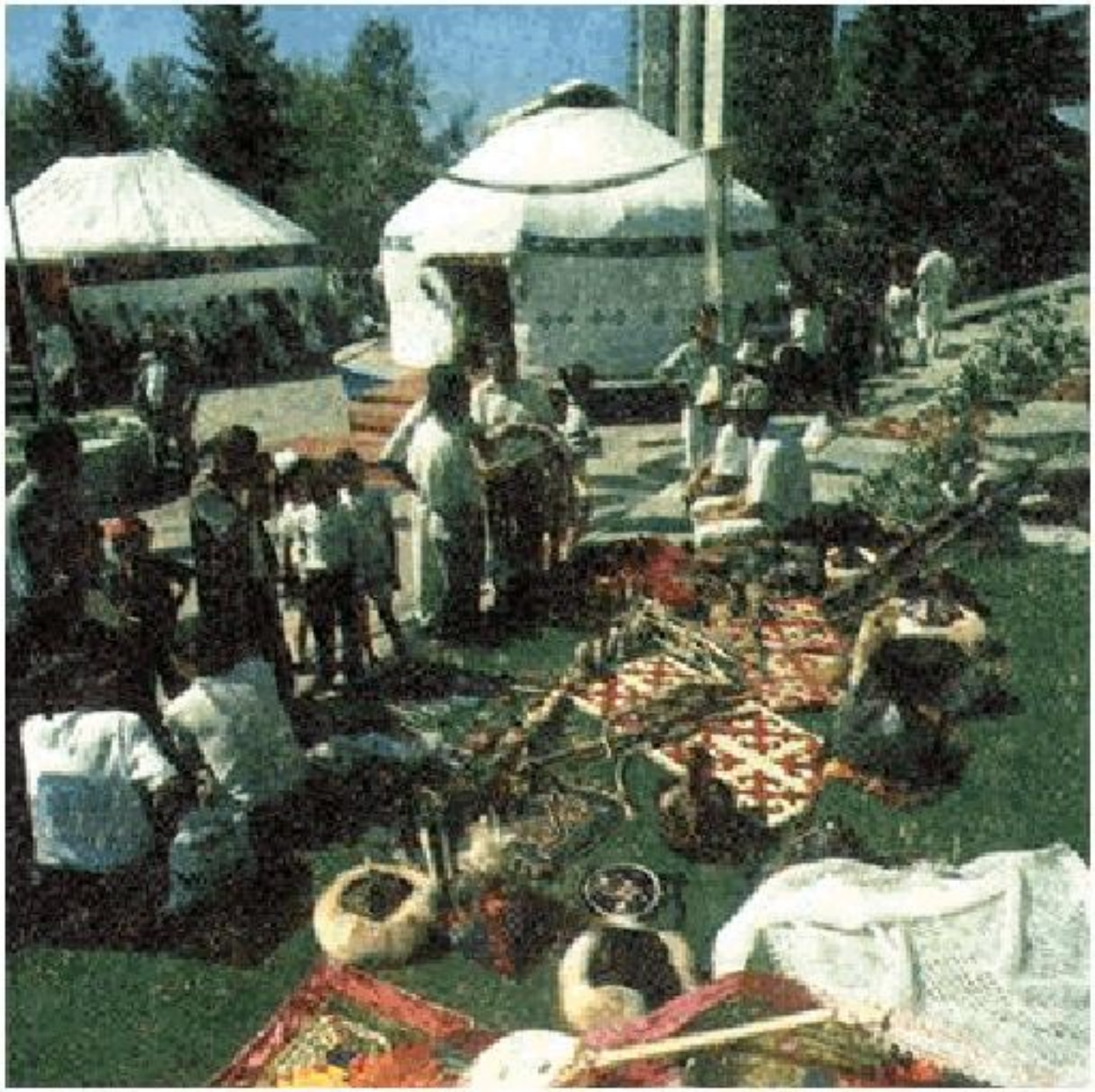

Ортағасырлық қала

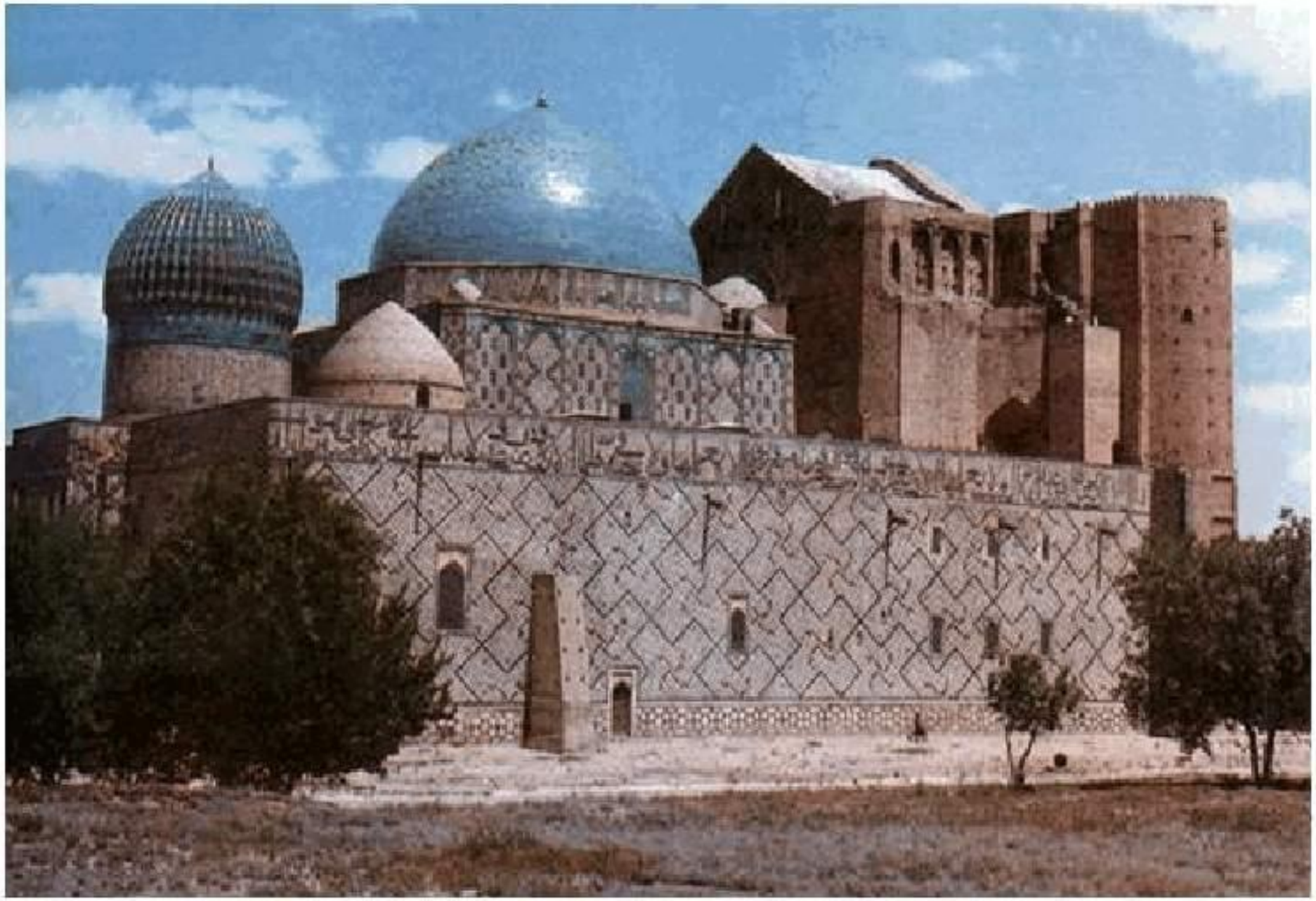

Астана қаласы

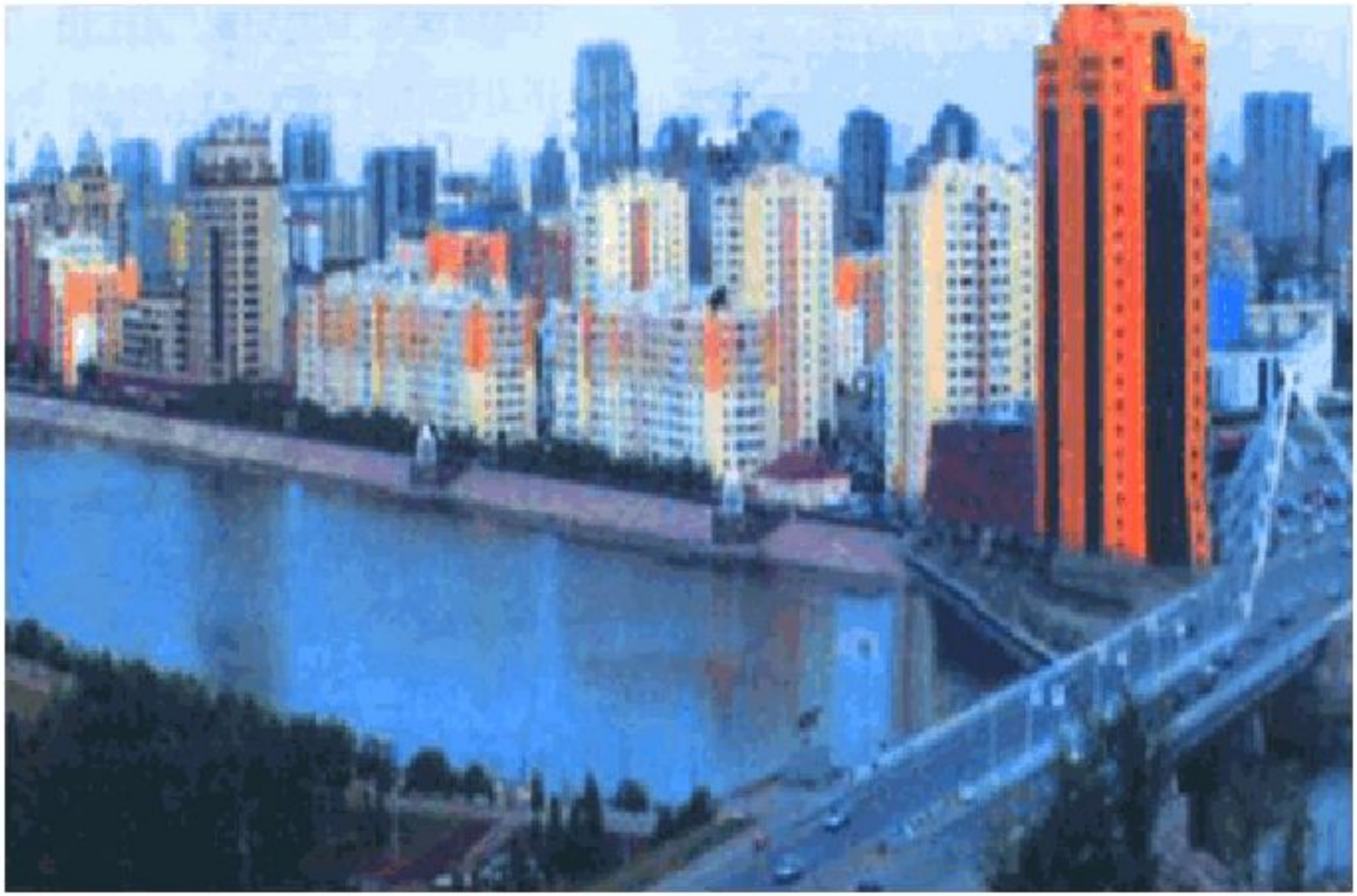

Бабаджа қатын кесенесі

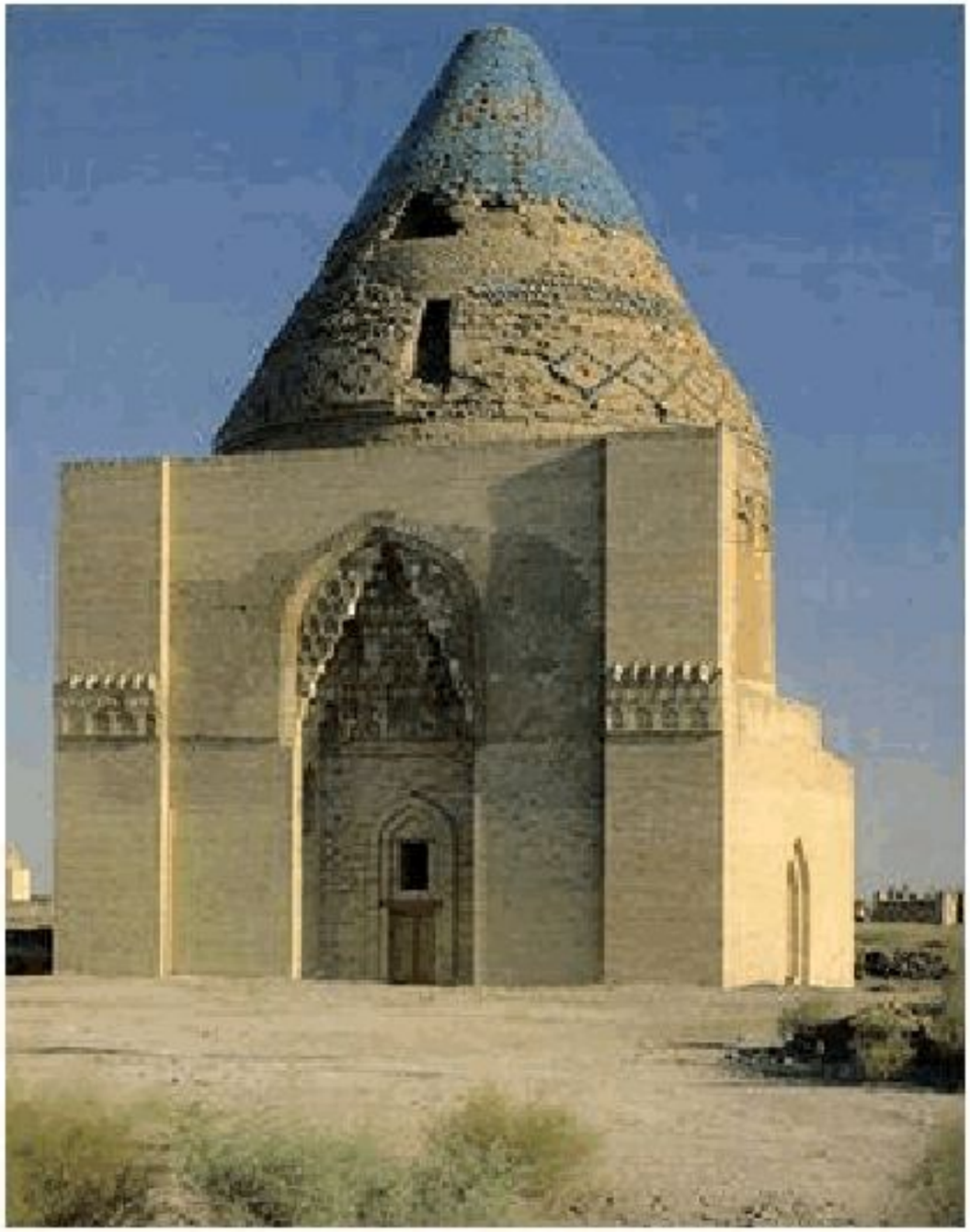

Ахмет Йассауи кесенесі

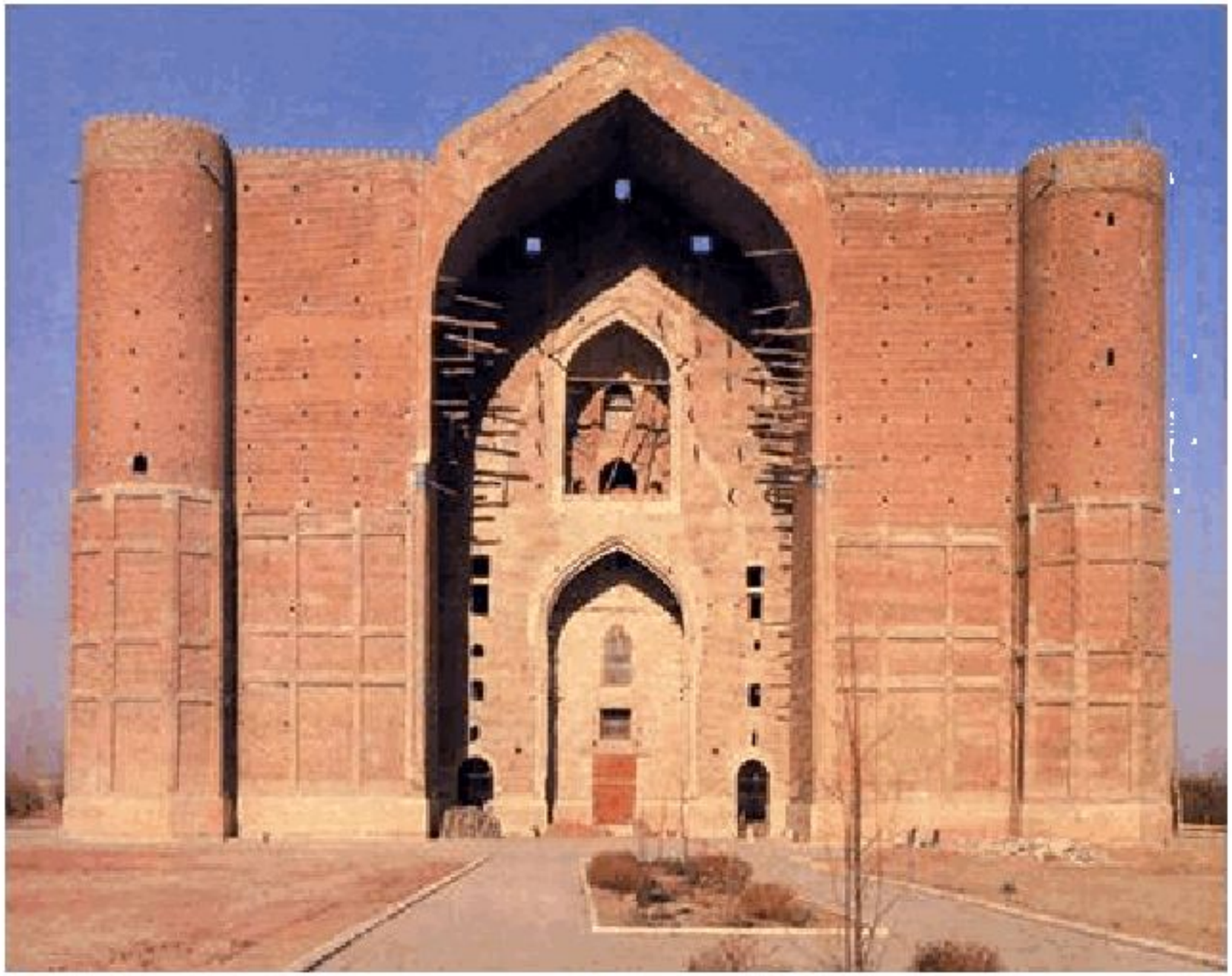

Айша Бибі кесенесі

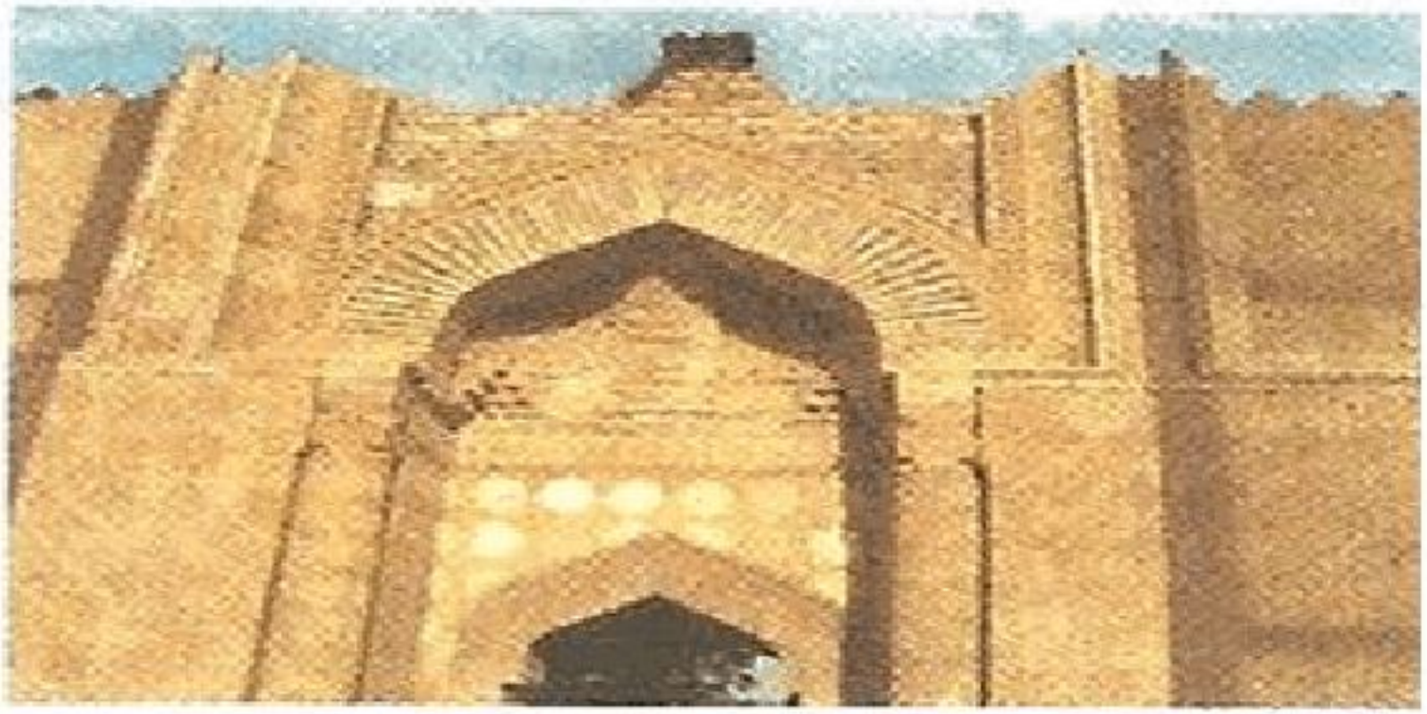

Айша бибі кесенесі.

Қозы Көрпеш - Баян сұлу кесенесі

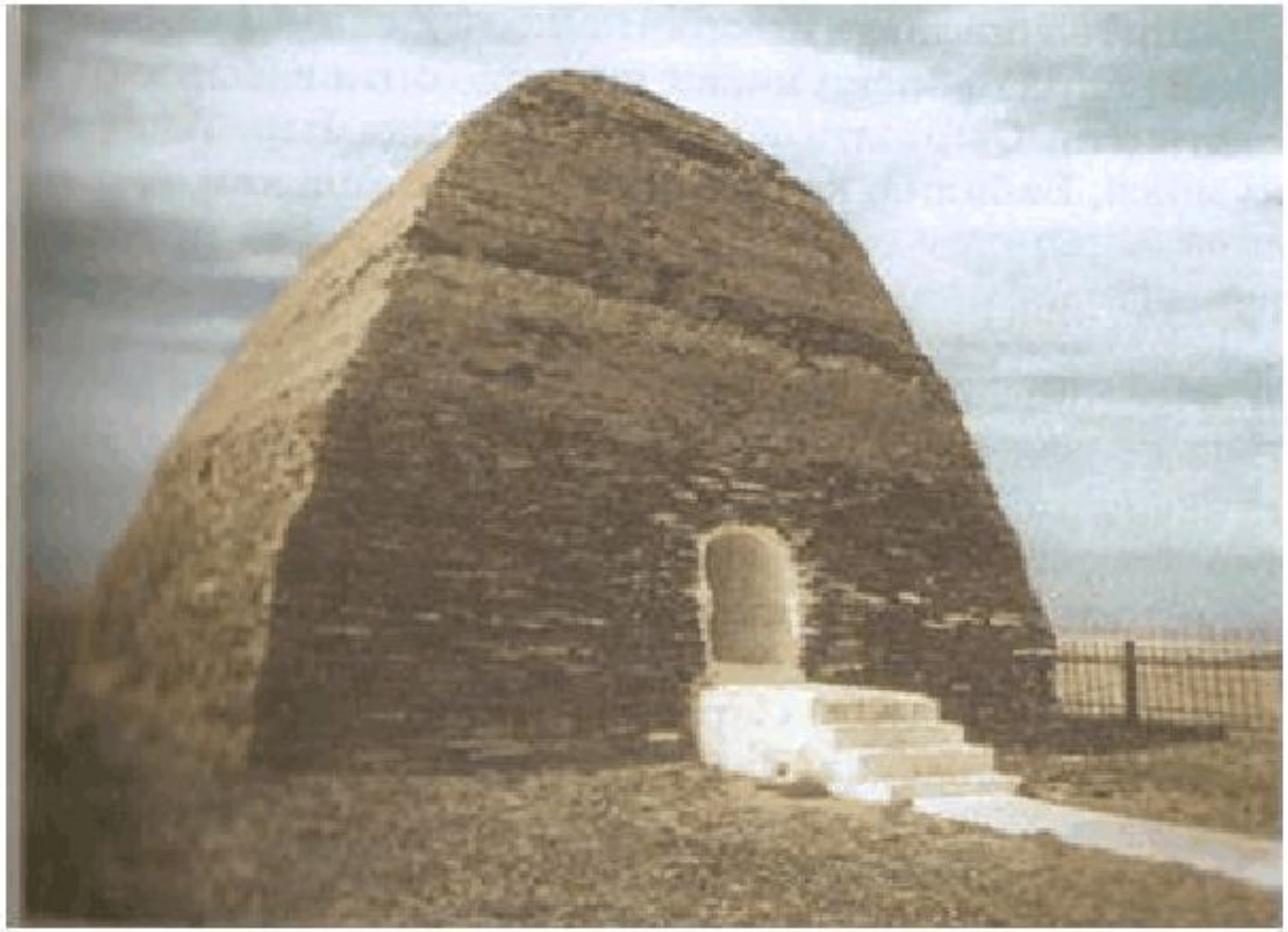

Ақсүмбе кесенесі

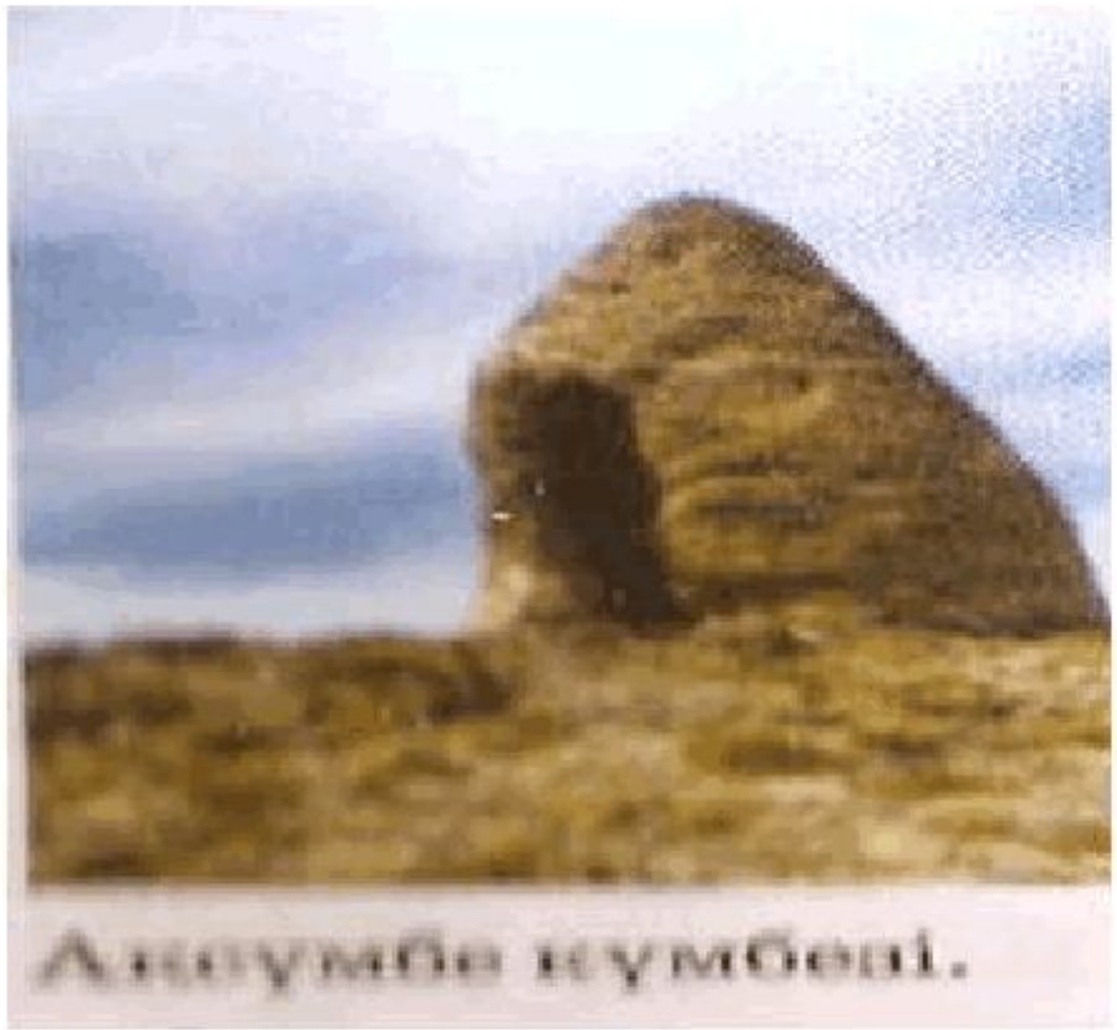

Сайрам мешіті

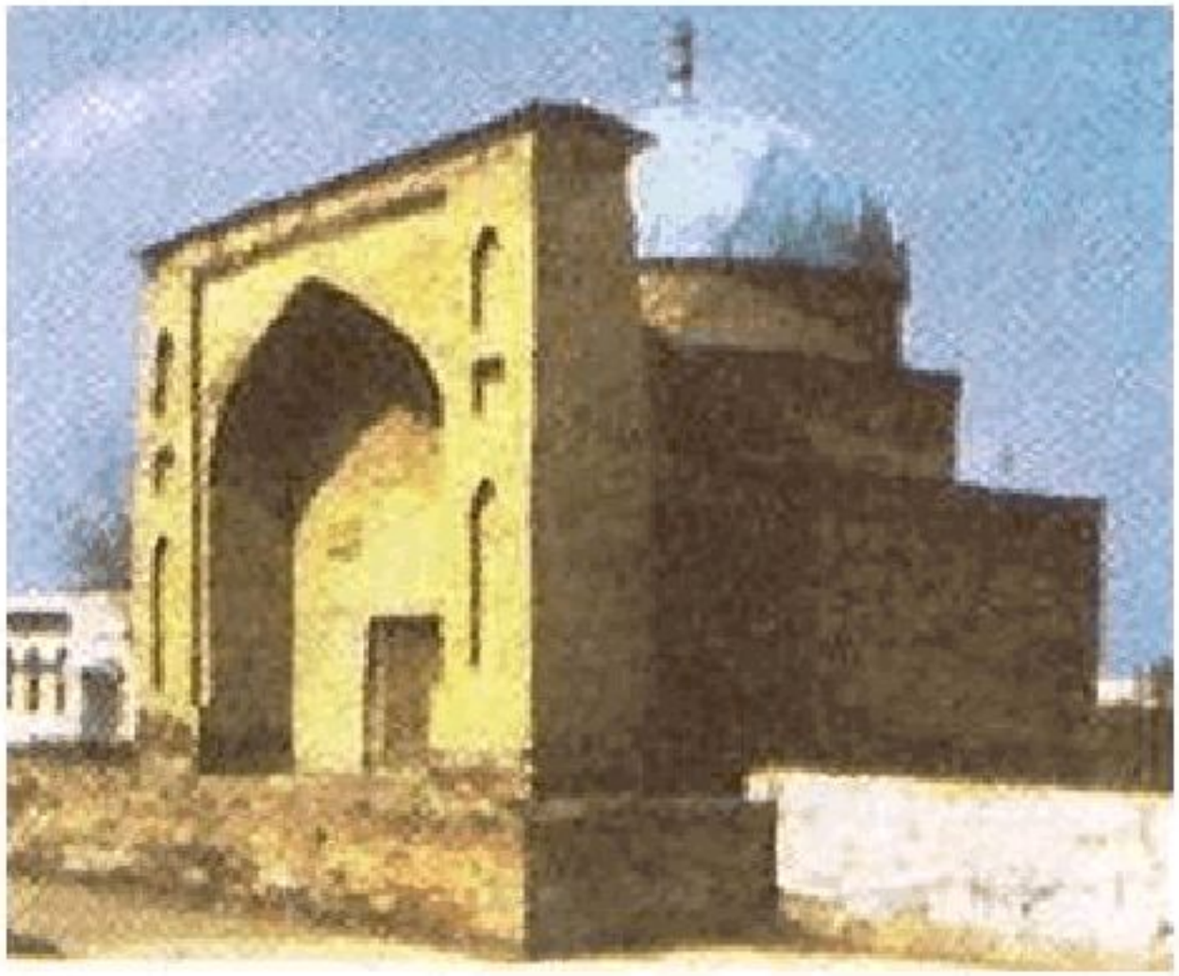

Жошы хан кесенесі

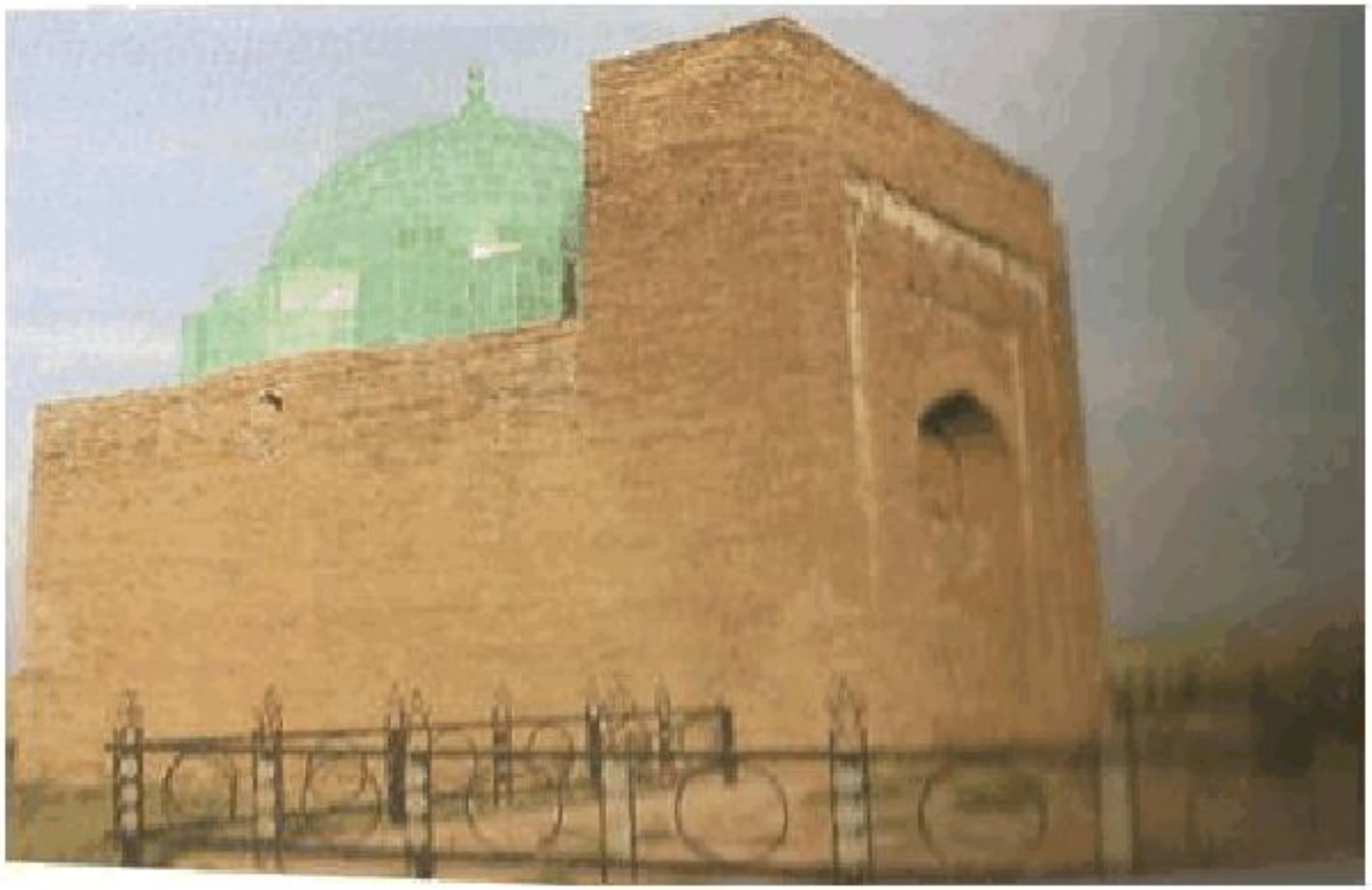

Бекіту сұрақтары. Мына ғимараттардың атауларын дұрыс көрсету қажет

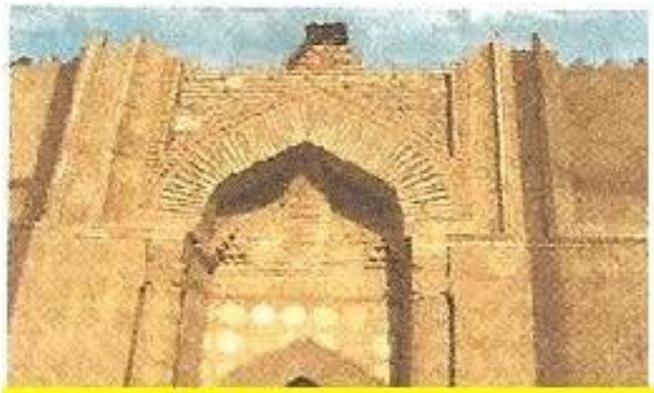

Ахмет Йассауи кесенесі

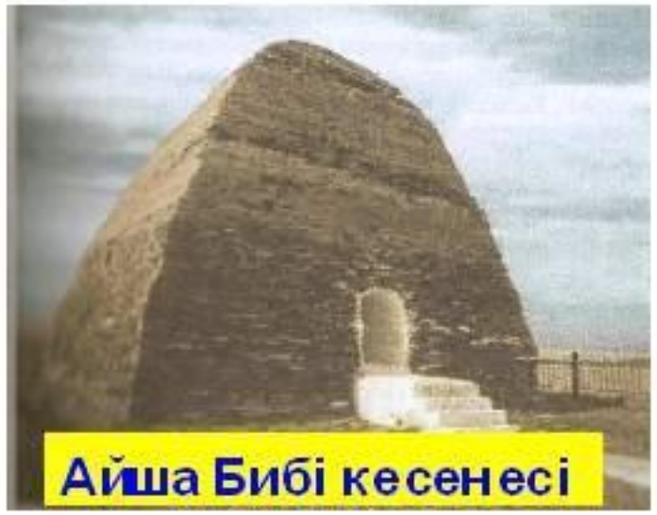

Айша Бибі кесенесі

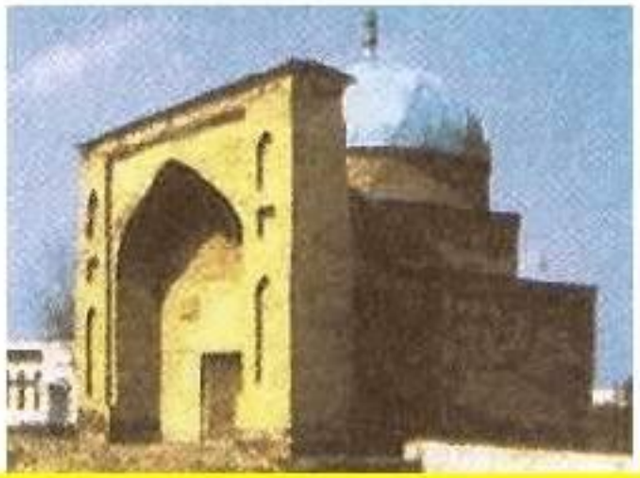

Қозы Көрпеш Баян сұлы кесенесі

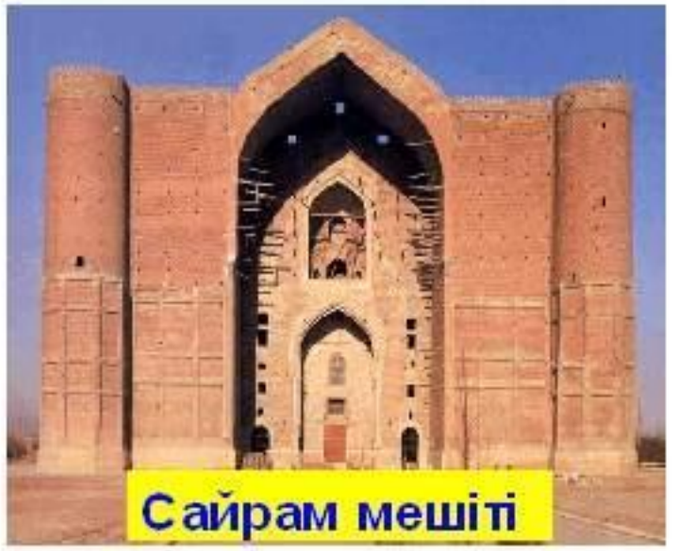

Сайрам мешіті