Экономическое развитие в годы правления Александра III

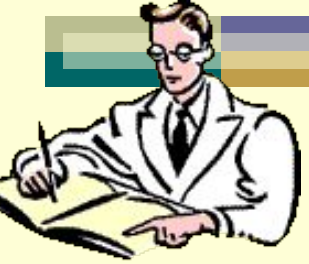

Д/З: § 31, читать,
вопросы 1, 2, 4, пересказ.

Основные направления экономической политики:

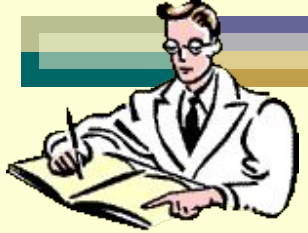

Основные направления экономической политики:

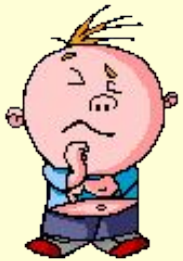

Бунге Н.Х.

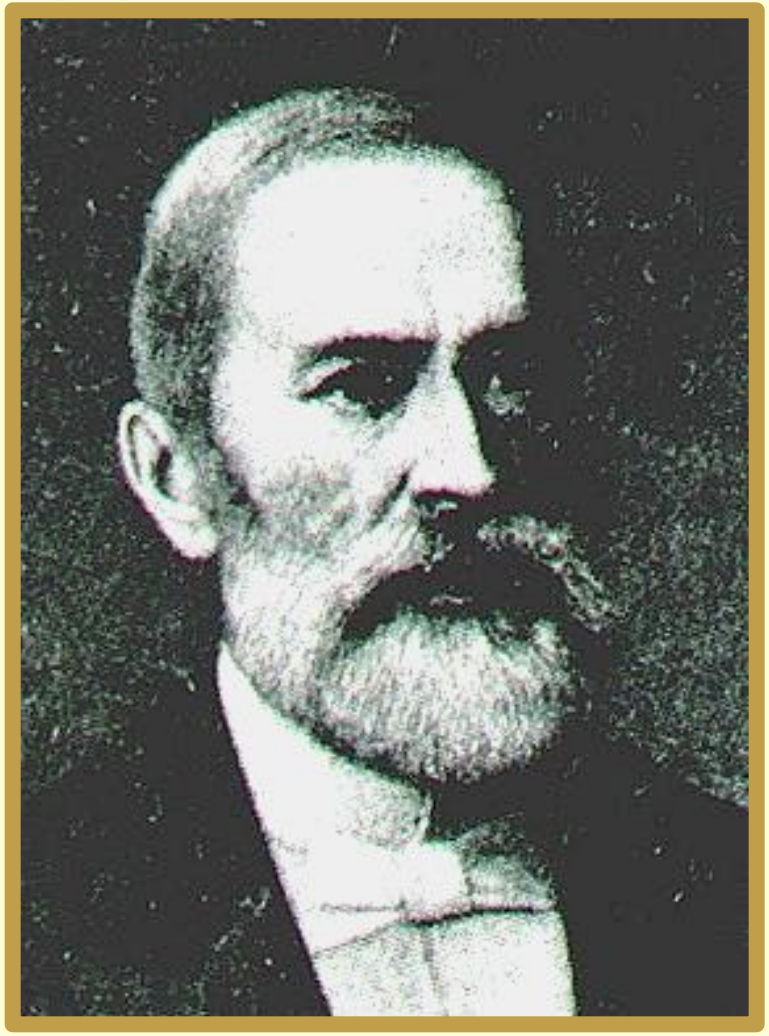

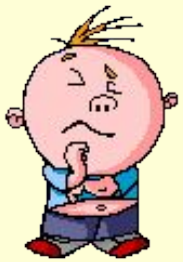

В мае 1881г. министром финансов стал Н.Х. Бунге.

Прочитайте текст на странице 217-218, пункт 2.

Ответьте на вопрос:

Какое отношение к деятельности Бунге имеют следующие слова :

- ***Законы;***
- ***Налоги (косвенные и акцизы);***
- ***Таможенные пошлины;***
- ***Сокращение армии.***

Вышнеградский И.А.

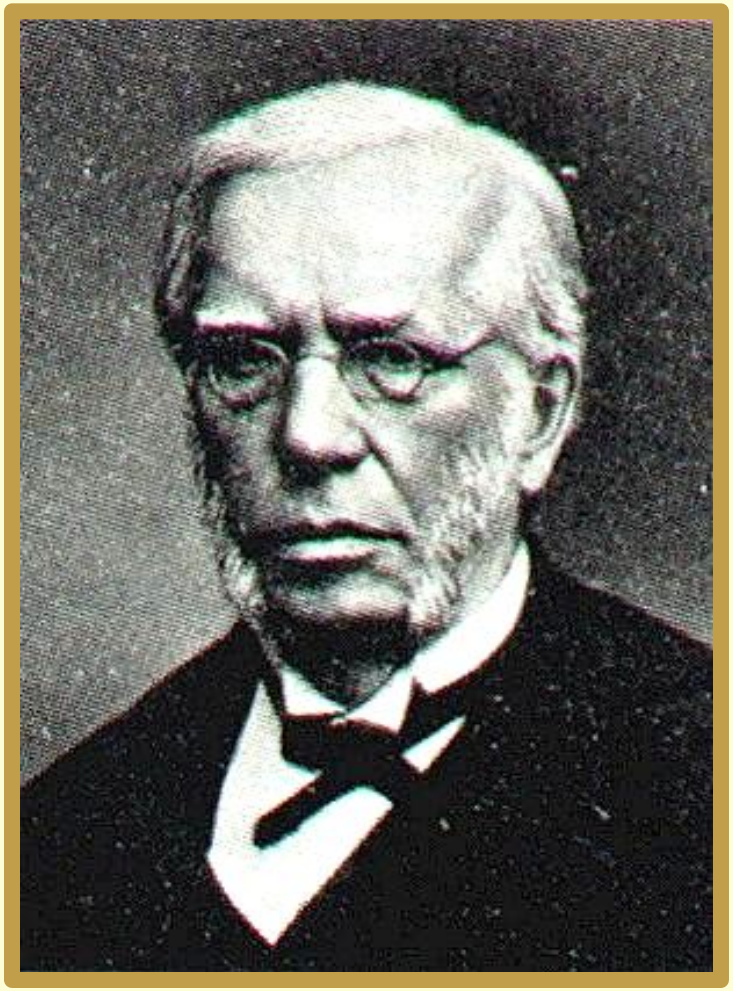

1 января 1887 Н. Бунге ушел в отставку.
Его сменил
И. Вышнеградский.

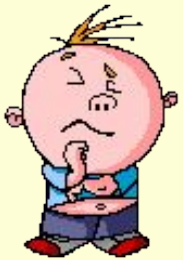

Прочитайте

Страницу 218, пункт 3.

Расскажите о деятельности Вышнеградского при помощи слов:

- ***Финансовое положение;***
- ***Биржи;***
- ***Таможенный тариф;***
- ***Иностранный капитал;***
- ***Винная монополия.***

Витте С.Ю.

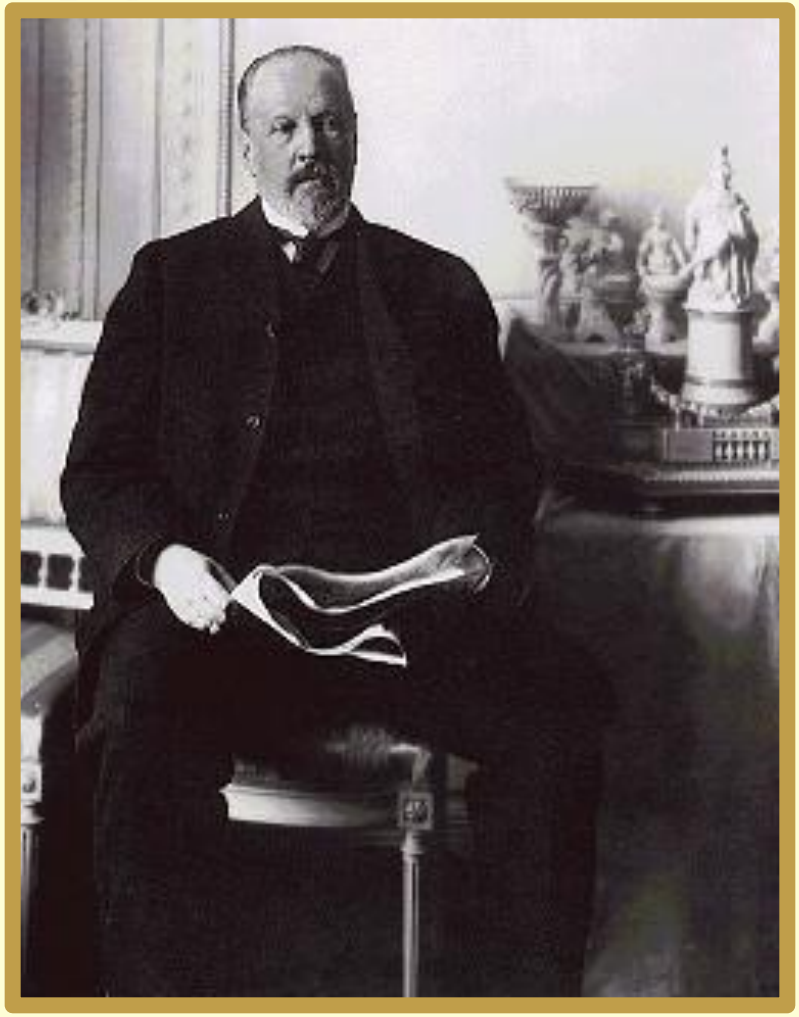

В 1892 г.министром финансов стал С. Витте.

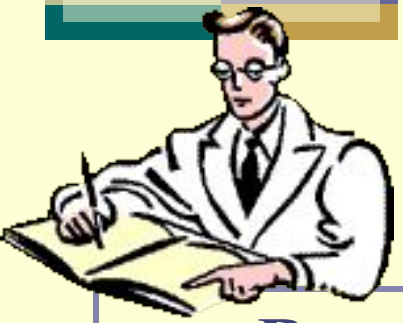

Прочитайте текст на странице 218 и расскажите о деятельности Витте при помощи слов:

- ***Налоговая политика;***
- ***Государственная монополия;***
- ***Пошлины;***
- ***Денежная реформа;***
- ***Иностранный капитал.***

Экономические программы

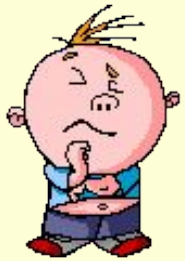

Вопросы	Бунге	Вышнеградский	Витте
1. Главная задача			
2. Налоговая политика			
3. Таможенная политика			
4. Денежная политика			
5. Иностранный капитал			
6. Монополии			

Попробуйте догадаться:

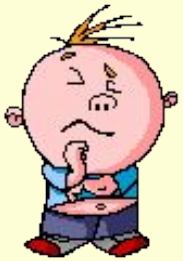

Одно из самых выдающихся достижений технической мысли, признанных по завершении XIX века «чудесами света», было связано непосредственно с Челябинском. Что это за достижение и где в Челябинске установлена о нем памятная доска?

Где это находится?

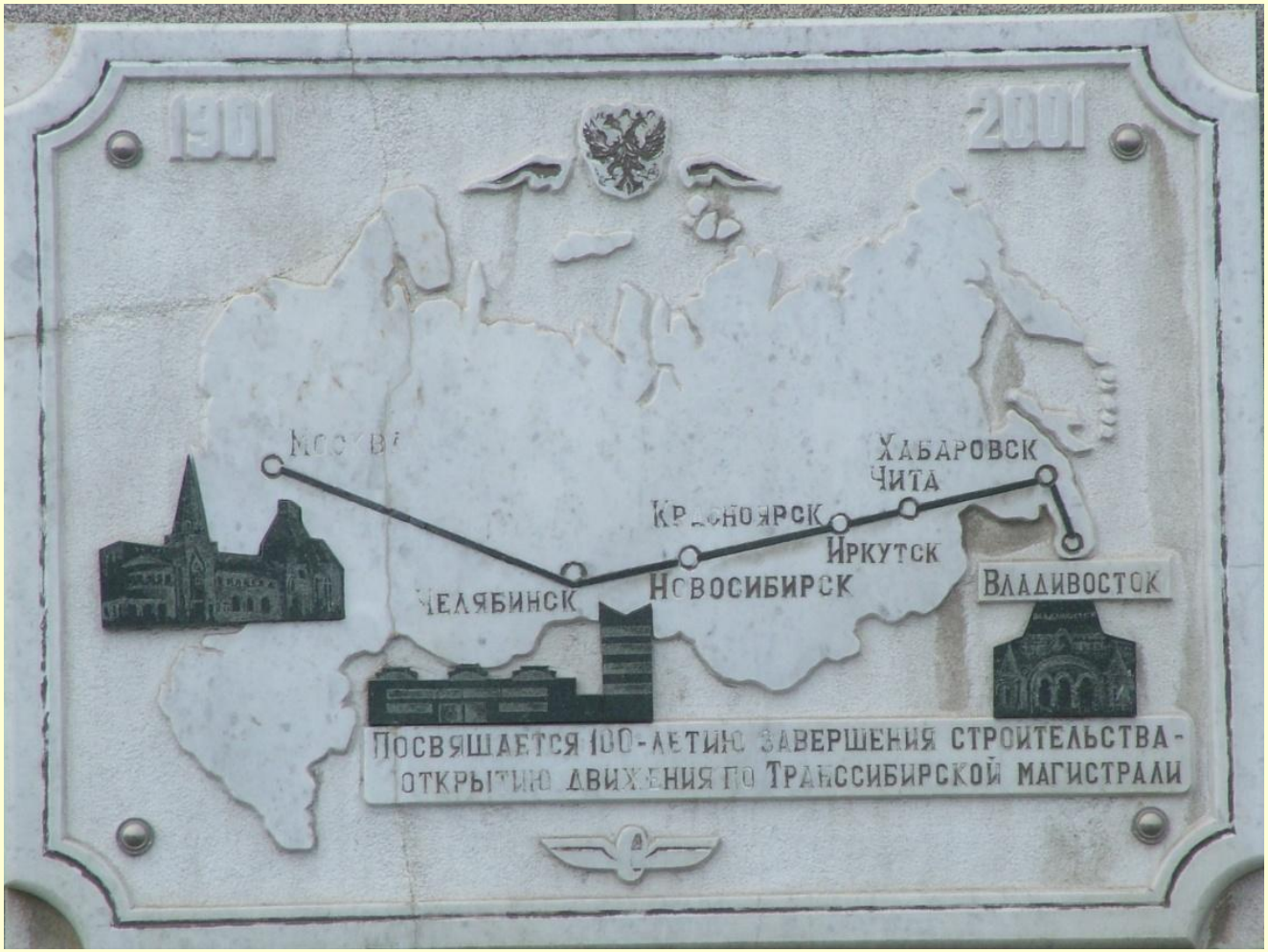

Значение Транссиба

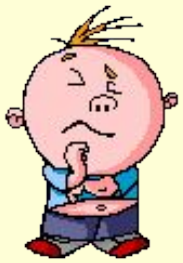

«После открытия Америки и сооружения Суэцкого канала история не отмечала события более выдающегося и более богатого прямыми и косвенными последствиями, чем постройка Сибирской дороги», - было написано одним из иностранцев.

Транссибирская магистраль

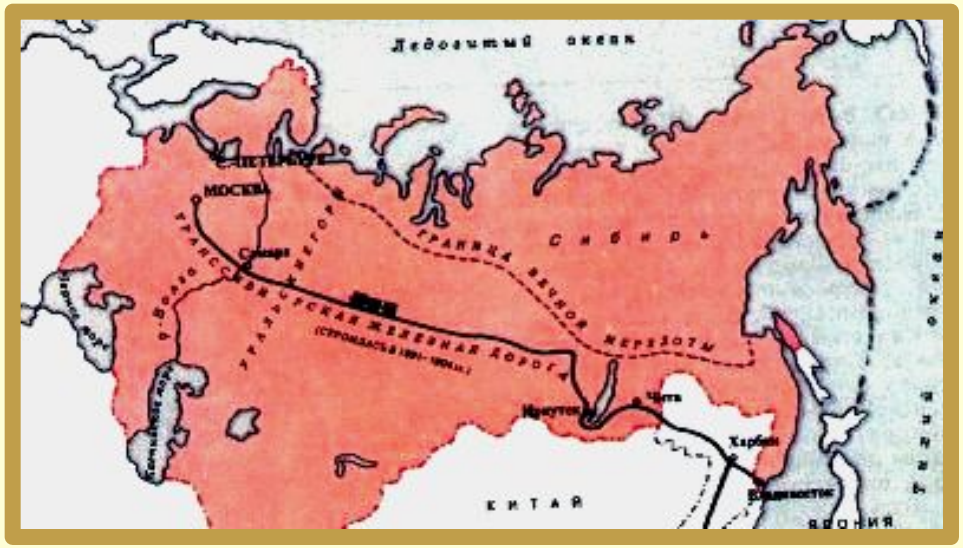

Какое отношение эта иллюстрация имеет к нашей теме и к нашему региону?

Сельское хозяйство

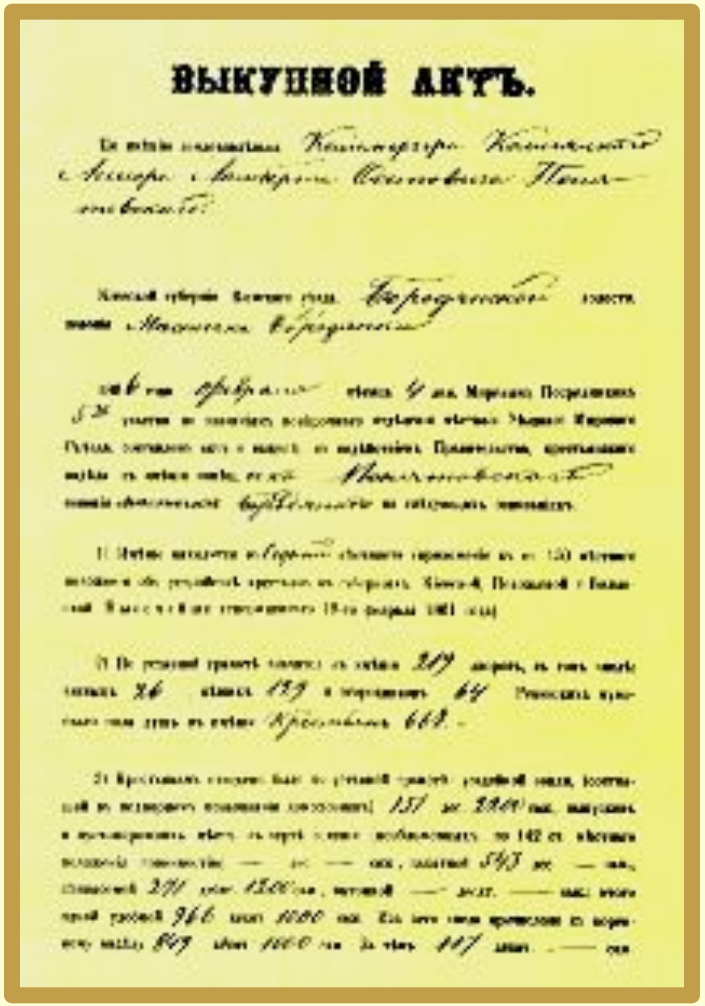
ВЫКУПНОЙ АКТЪ.

Сельское хозяйство развивалось без государственной поддержки. Капитализм преобладал в Прибалтике, Центральном районе и Поволжье. В ряде районов наблюдалось смешение двух систем.

Север специализировался на технических культурах и молоке, Украина и Поволжье - на производстве зерна.

Сельское хозяйство

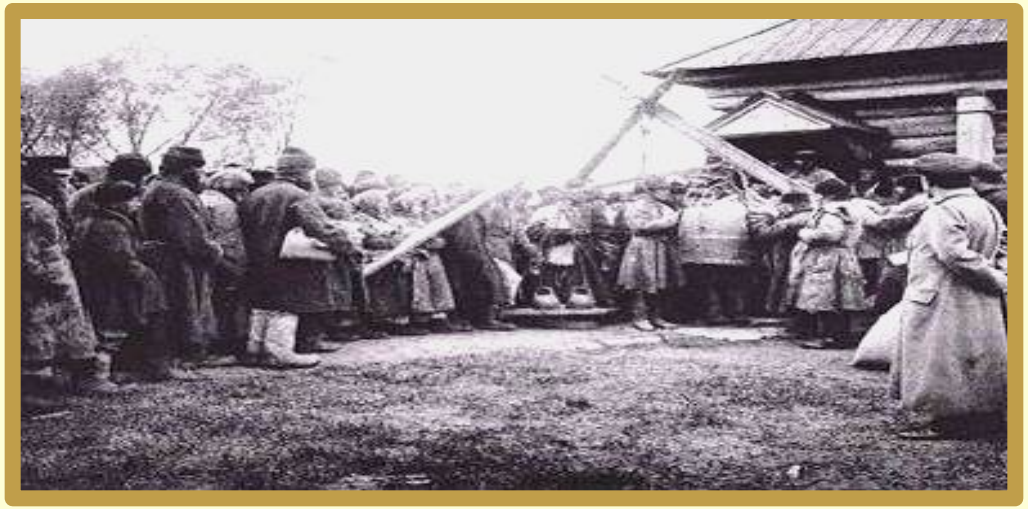

Раздача хлеба голодающим крестьянам.

К югу от Москвы развивалось мясное животноводство. Посевные площади увеличились на 25%, но урожайность росла очень медленно, что объяснялось низким уровнем сельскохозяйственной техники применяемой крестьянами.

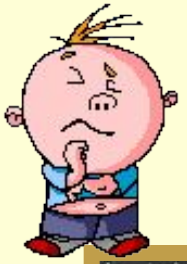

Это приводило к частым бедствиям - в 1891-92 годах в результате засухи от голода умерло более 600 000 человек.

Сделайте вывод по теме

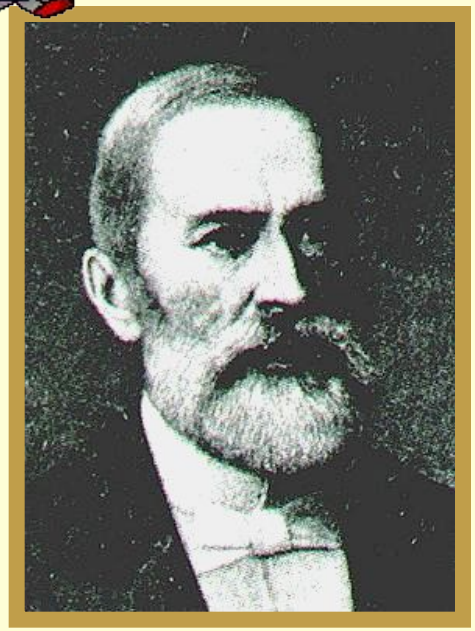

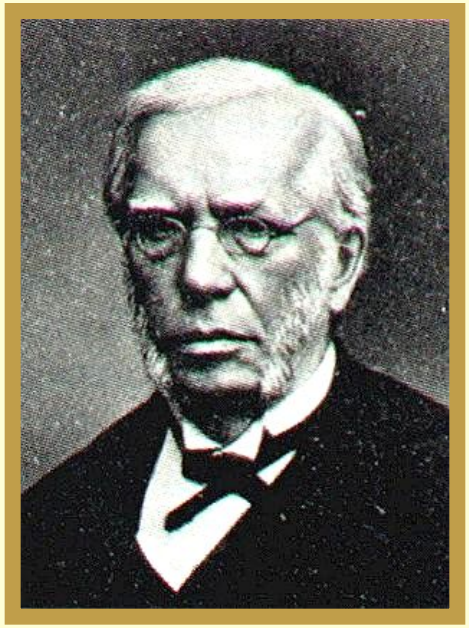

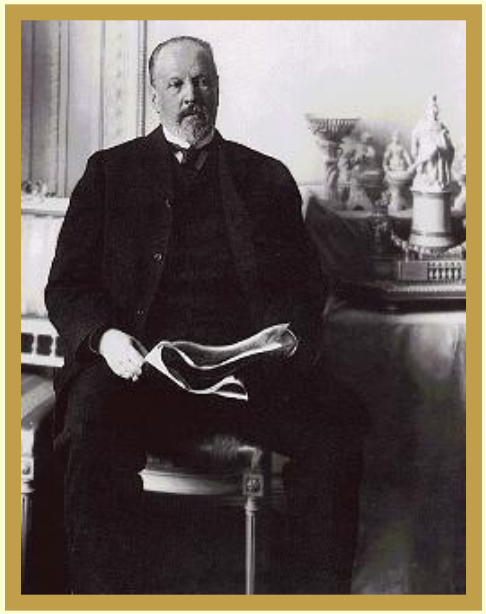

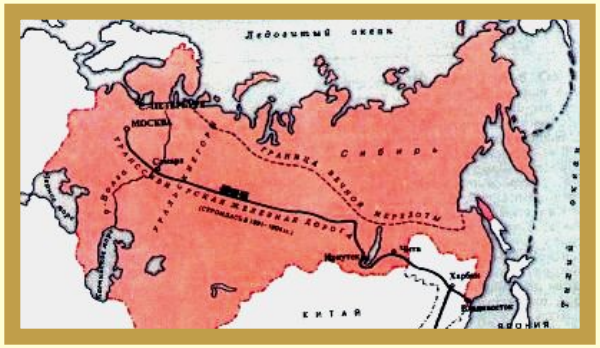

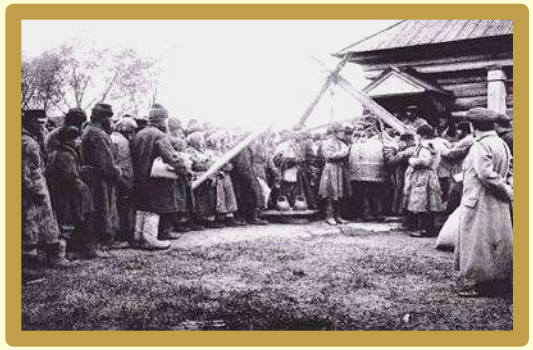

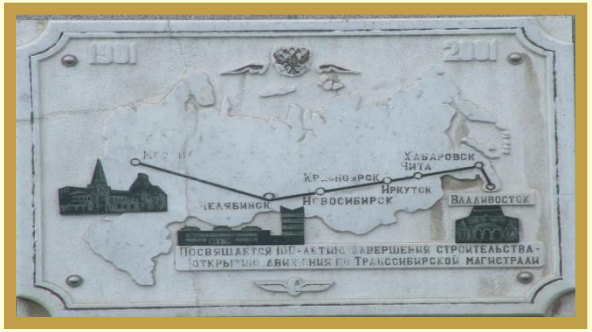