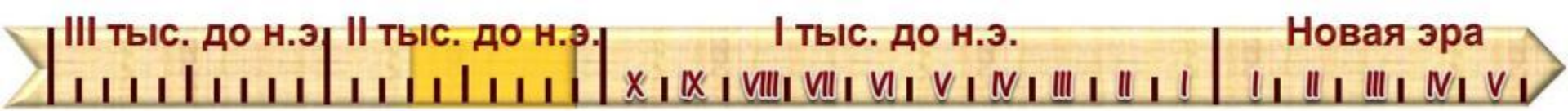


# РАСЦВЕТ ЕГИПЕТСКОГО ЦАРСТВА

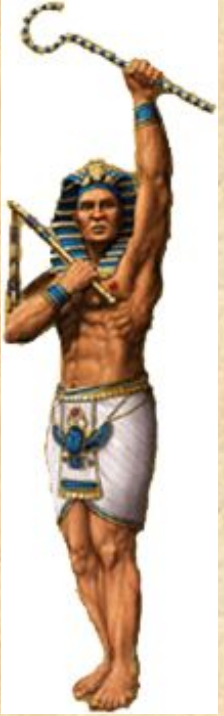

Образовательная система «Школа 2100».
Данилов Д.Д. и др. Всеобщая история. 5-й класс. История Древнего мира. § 11.
Автор презентации: Казаринова Н.В. (учитель, г. Йошкар-Ола)

© ООО «Баласс», 2012.

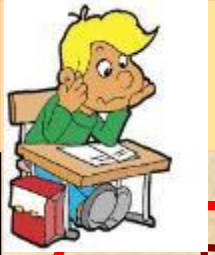

# ОПРЕДЕЛЯЕМ ПРОБЛЕМУ

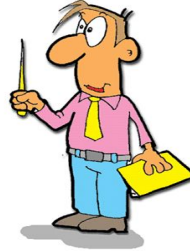

— Пирамиды – это круто! Чтобы их построить, государство должно быть очень сильным.

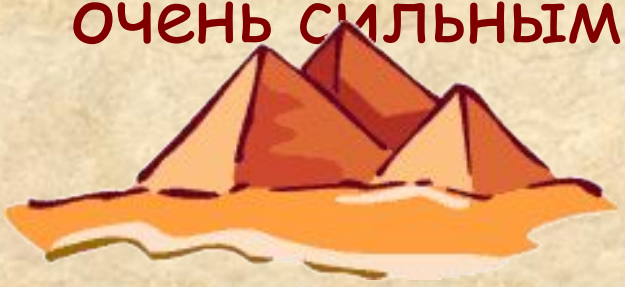

— А учёные думают, что государство в Египте стало гораздо сильнее примерно через 1000 лет после строительства пирамид.

— Сравни мнение Антошки и учёных. Какое наблюдается противоречие?

— Какой возникает вопрос? Сравни его с авторским.

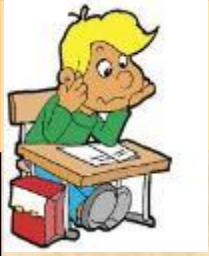

# ОПРЕДЕЛЯЕМ ПРОБЛЕМУ

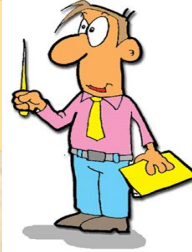

ВАША ФОРМУЛИРОВКА ПРОБЛЕМЫ МОЖЕТ НЕ СОВПАДАТЬ С АВТОРСКОЙ. ПОЖАЛУЙСТА, ВЫБЕРИТЕ В КЛАССЕ ТУ ФОРМУЛИРОВКУ, КОТОРАЯ ВАМ НАИБОЛЕЕ ИНТЕРЕСНА!

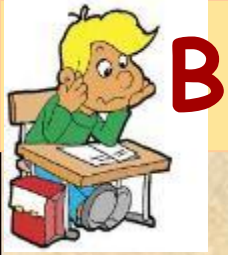

# ВСПОМИНАЕМ ТО, ЧТО ЗНАЕМ

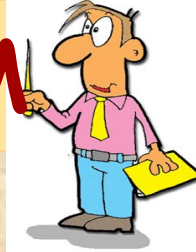

- Объясни значения слов: государство, народ, общество, граждане. (Словарь)

- Когда и как образовалось египетское царство? (§ 7) Какие тебе известны достижения древних египтян? (§ 8–10) Когда и как люди начали использовать металлы? (§ 5)

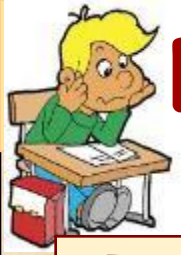

# ВСПОМИНАЕМ ТО, ЧТО ЗНАЕМ

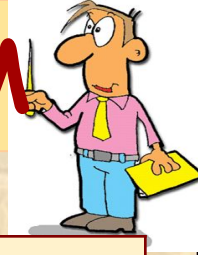

| Понятия | Определения |
|---|---|
| | Организация управления обществом, людьми, которые проживают на одной территории, где существуют аппарат управления, система законов, службы защиты |
| | ремесленник, торговец, знатный землевладелец), имеющий право на часть земли в общине и за это несущий перед ней обязанности. |

**Необходимый уровень.** Впиши в первый столбик понятия, соответствующие данным определениям.

**Повышенный уровень.** Отметь значком «+» те понятия, которые применимы к Египту.

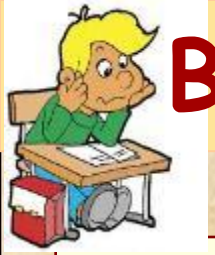

# ВСПОМИНАЕМ ТО, ЧТО ЗНАЕМ

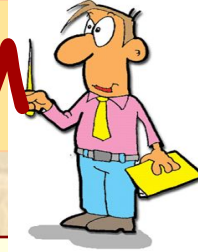

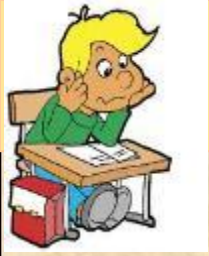

| | | |
|---|---|---|
| Родовая община | Ткани | Вождь |
| Мотыжное | Соседская | Папирусный |
| | | |
| | | |
| | | |
| | | |
| | | |
| | | |
| Глиняная посуда | Писцы | Налоги |

**Необходимый уровень.** С помощью цвета распредели все слова (понятия и термины) на две группы.

**Повышенный уровень.** Запиши ещё два слова и распредели их таким же образом.

**Первобытное общество**

**Цивилизация**

# ОТКРЫВАЕМ НОВЫЕ ЗНАНИЯ

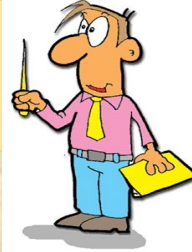

1. БРОНЗОВЫЙ ВЕК ЕГИПТА

2. ВОИНЫ ФАРАОНА

3. ПЛОДЫ ПОБЕД

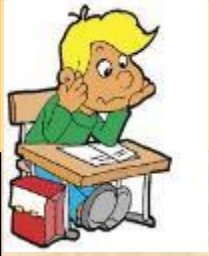

# БРОНЗОВЫЙ ВЕК ЕГИПТА

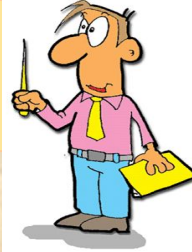

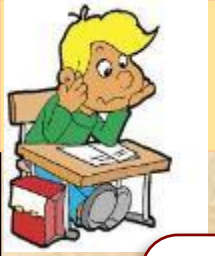

- Как изменилось хозяйство Египта к сер. II тыс. до н.э.?

- Сделай вывод по проблеме.

# БРОНЗОВЫЙ ВЕК ЕГИПТА

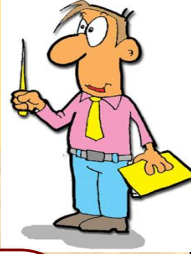

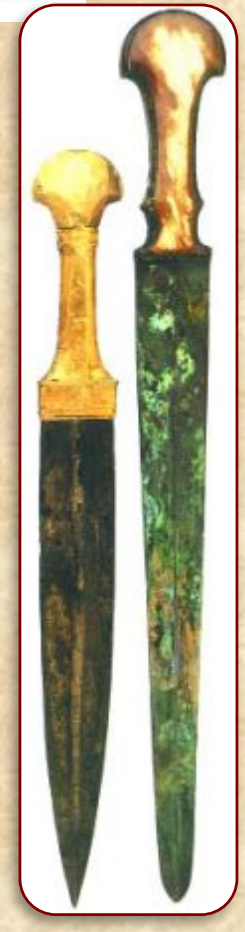

Бронзовые мечи

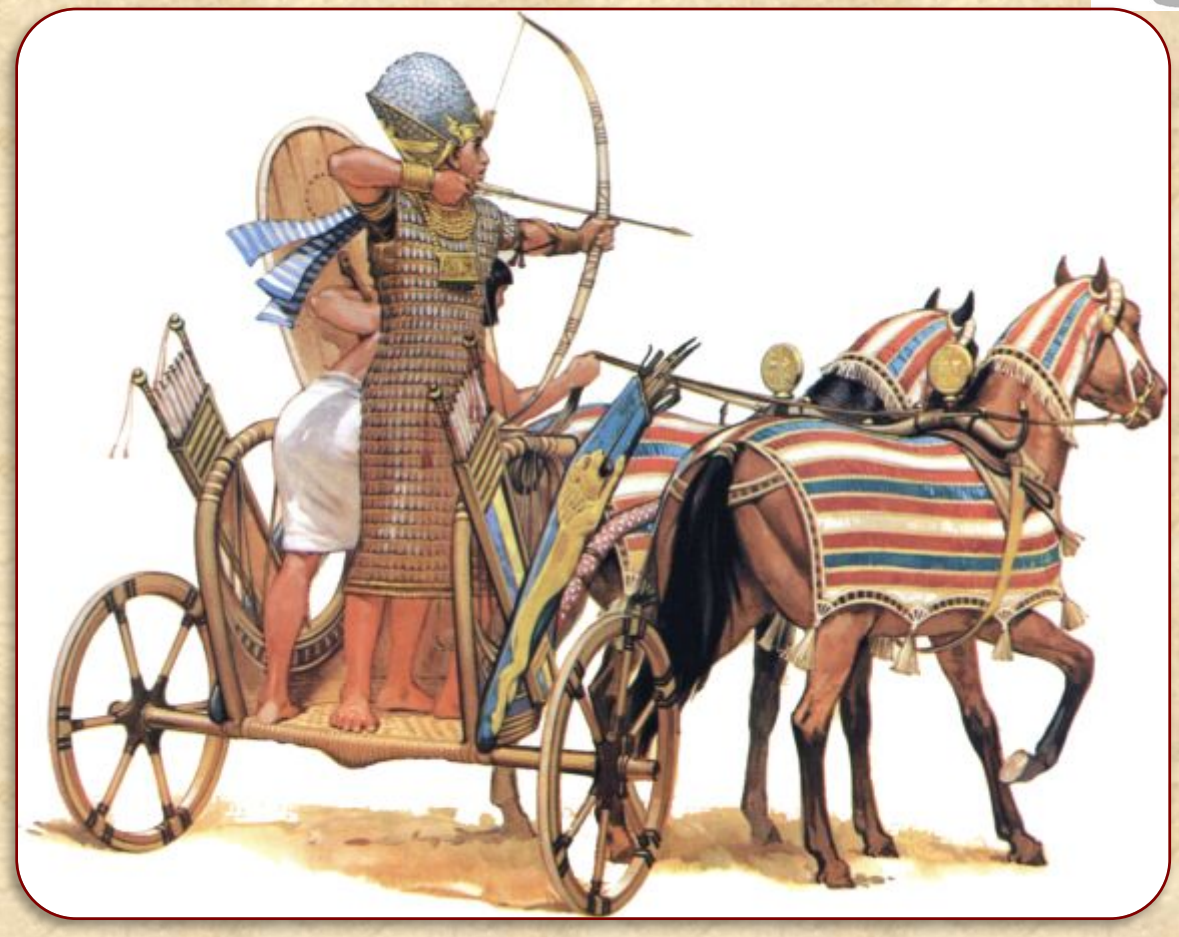

Рамсес II на колеснице (современный рисунок)

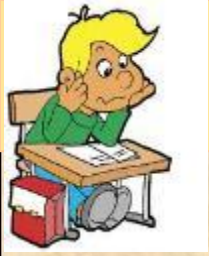

# ВОИНЫ ФАРАОНА

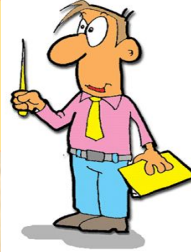

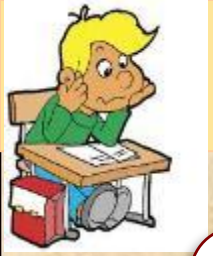

- Каковы причины побед египетских армий?

**Необходимый уровень.** Какие преимущества появились у египетской армии после появления боевых колесниц?

# ВОИНЫ ФАРАОНА

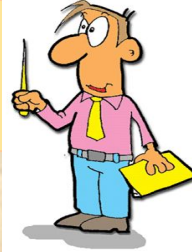

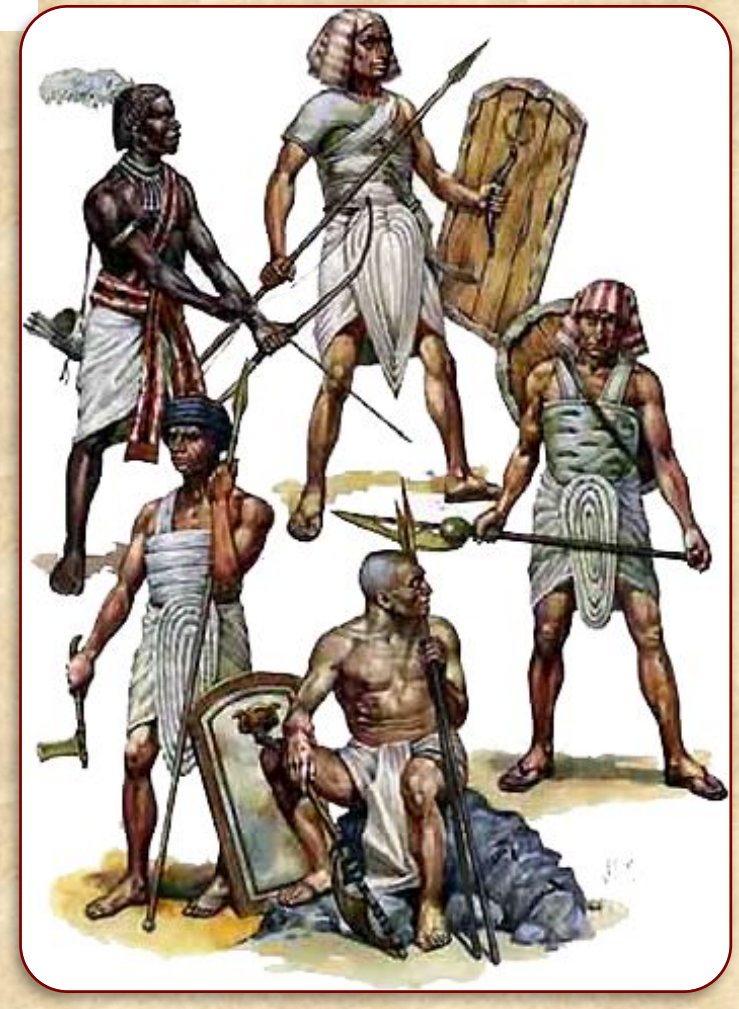

Пехота древнего Египта

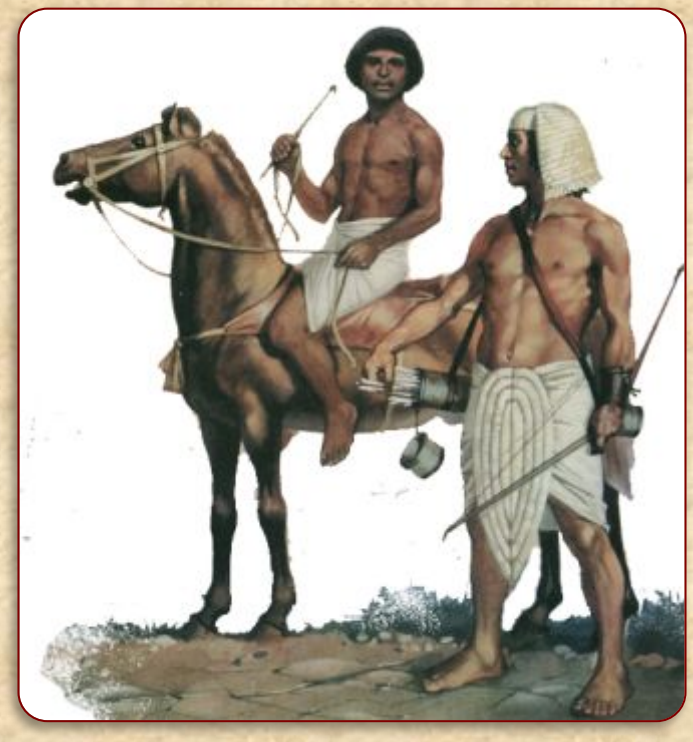

Лучник и всадник

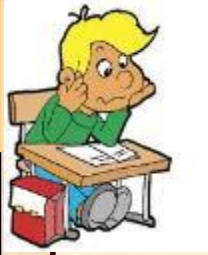

# ВОИНЫ ФАРАОНА

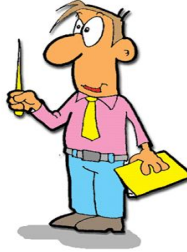

Как изменилась территория Египта к сер. I тыс. до н.э.?

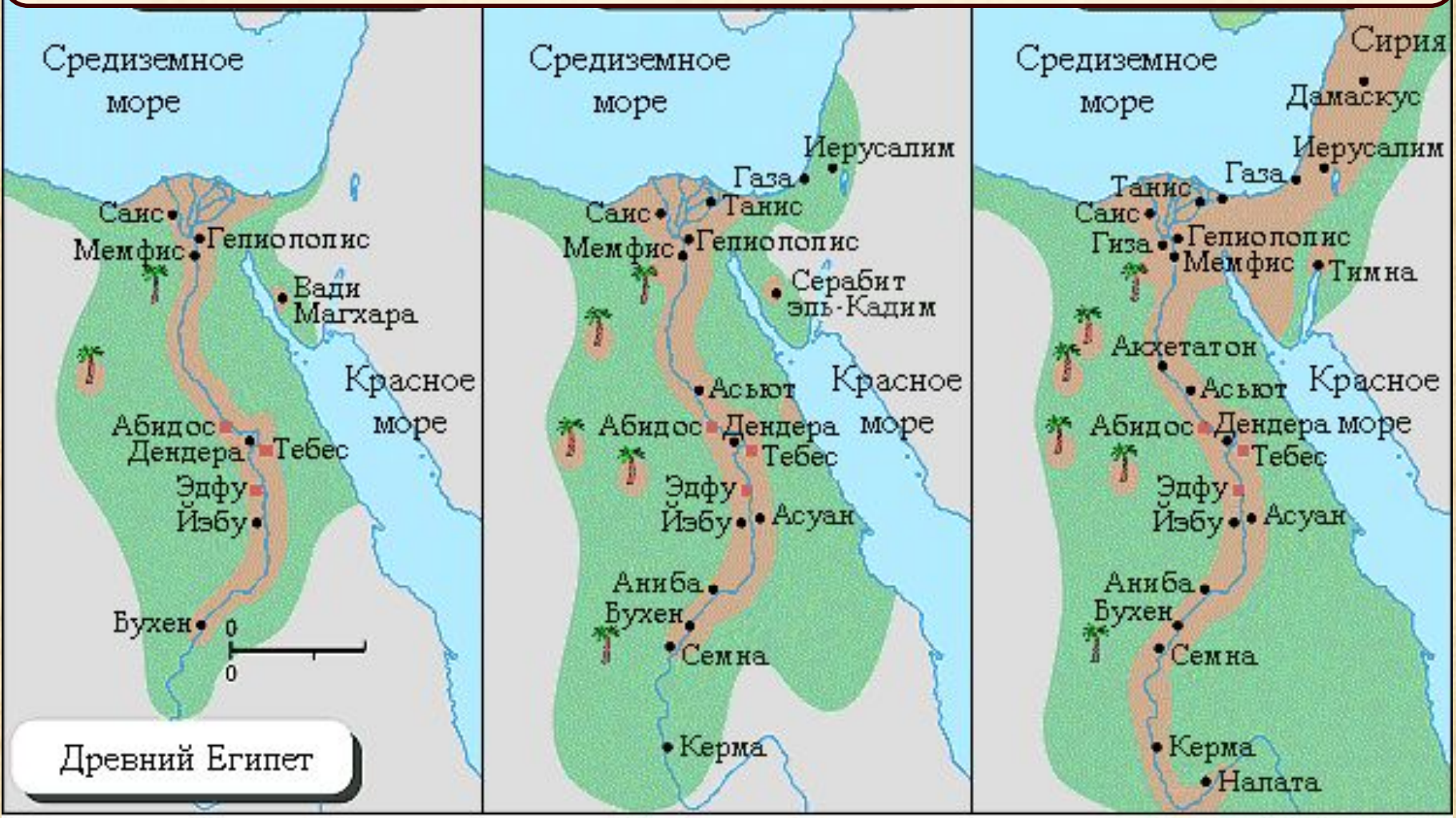


Управляемые области | Области влияния | Храмы и монументы | Оазисы

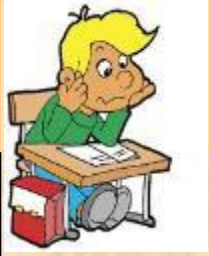

# ВОИНЫ ФАРАОНА

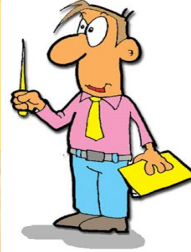

Направления военных походов

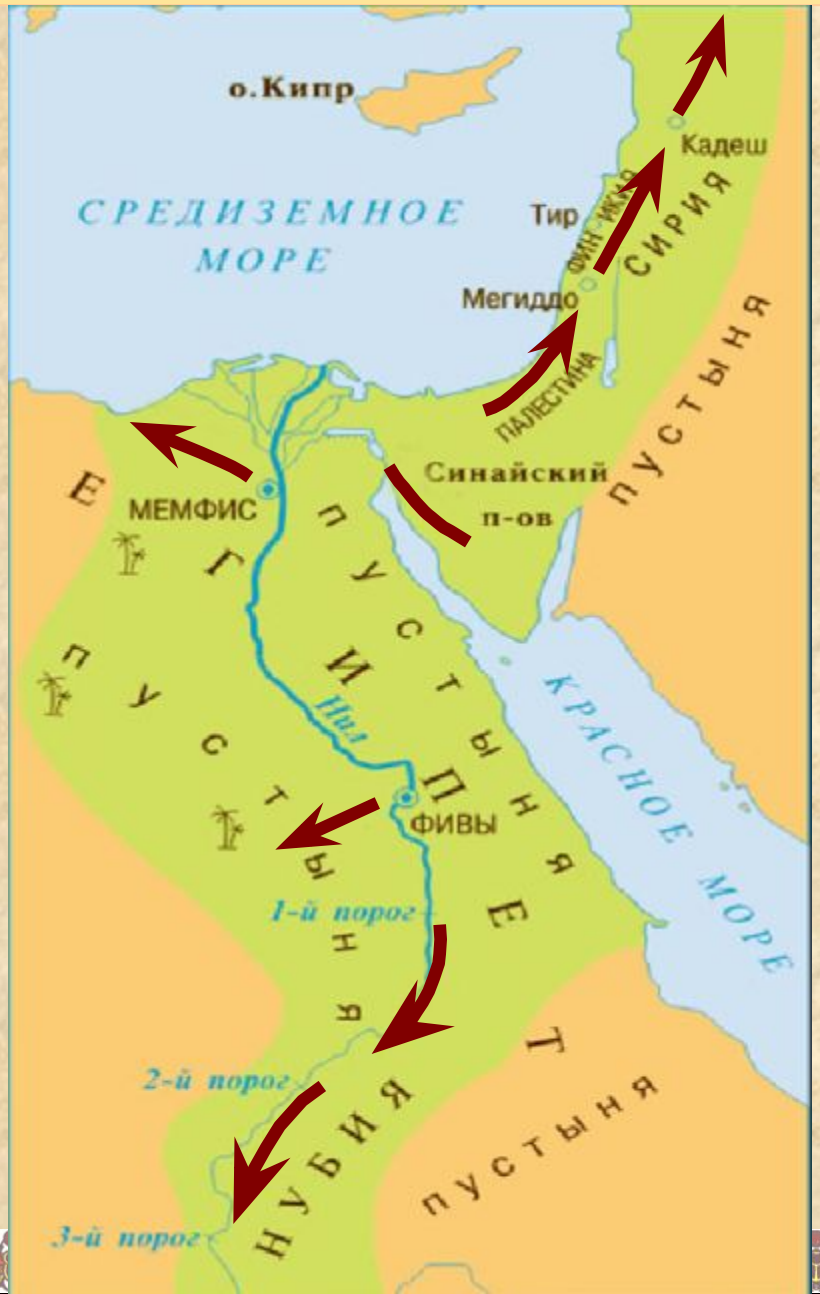


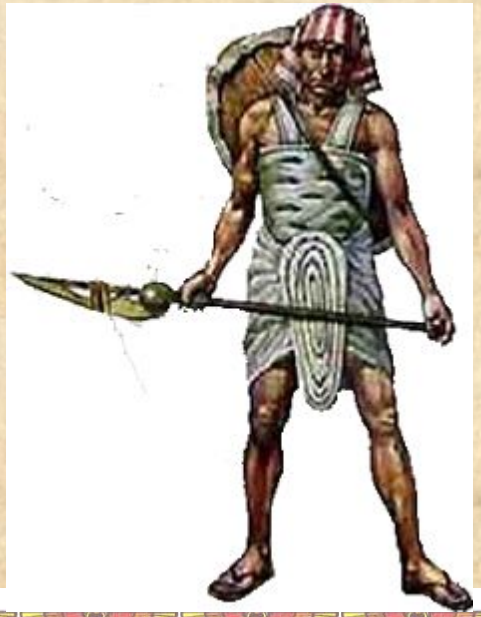

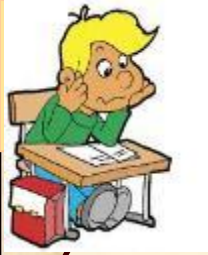

# ПЛОДЫ ПОБЕД

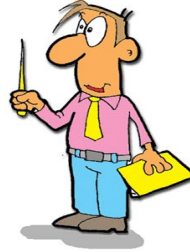

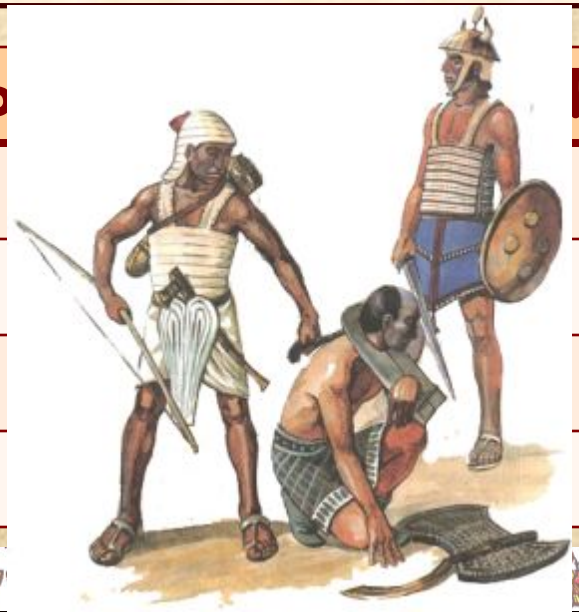

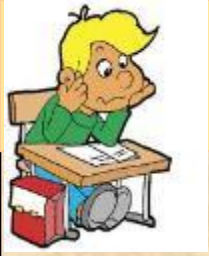

**Необходимый уровень.** Запиши в таблицу причины и последствия побед египетских армий.

**Повышенный уровень.** Отметь знаком «+» те последствия, которые обеспечили рассвет Египта.

| ПРИЧИНЫ | ПОСЛЕДСТВИЯ |
|---|---|
| | |
| | |
| | |
| | |

# ПЛОДЫ ПОБЕД

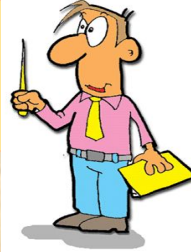

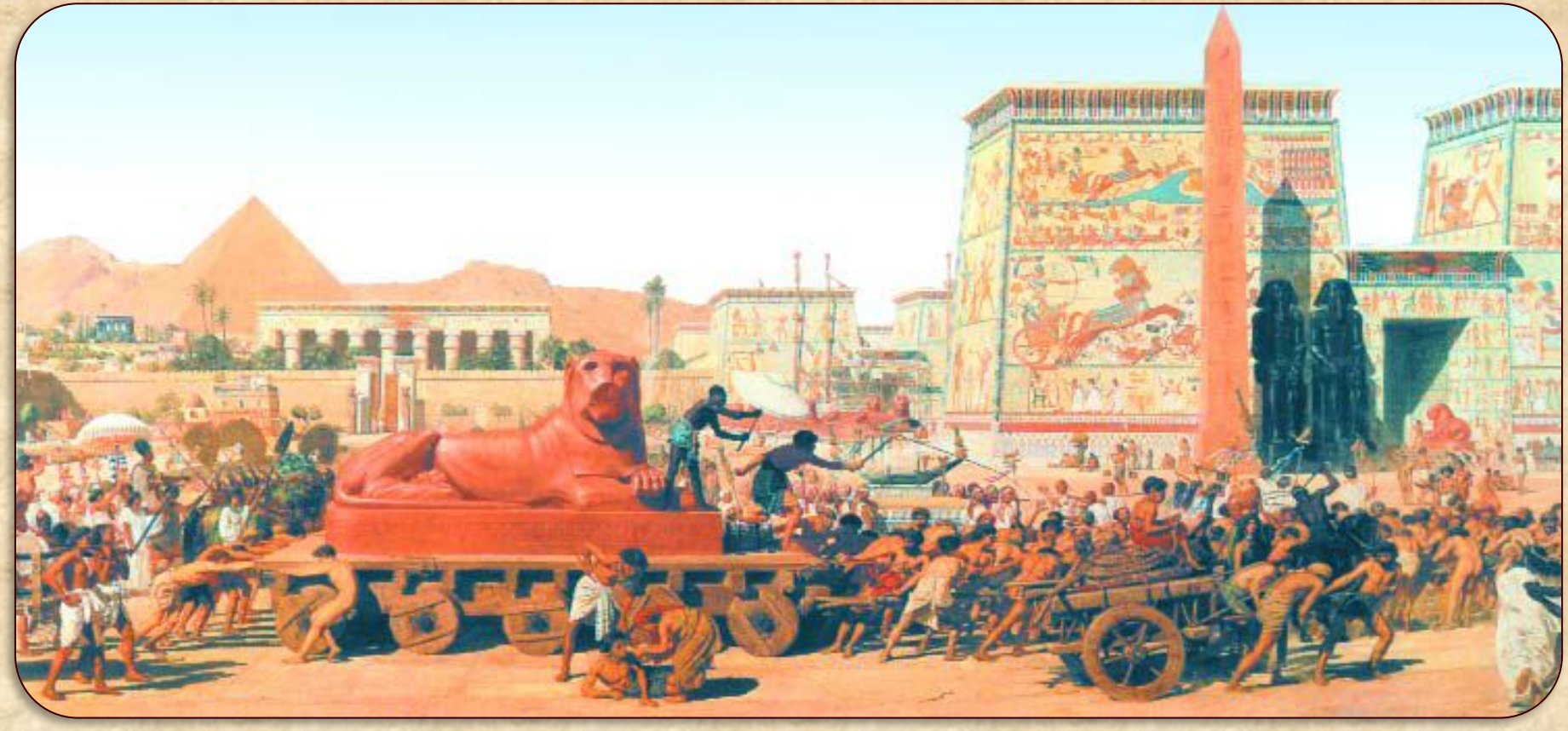

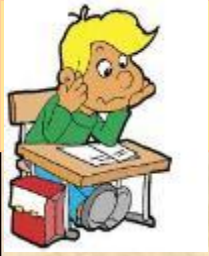

Рабы на строительстве храмов Луксора.
Худ. Э. Пойнтер

# ФАРАОН-ОТСТУПНИК

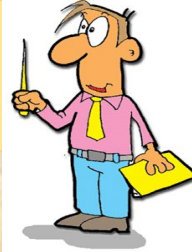

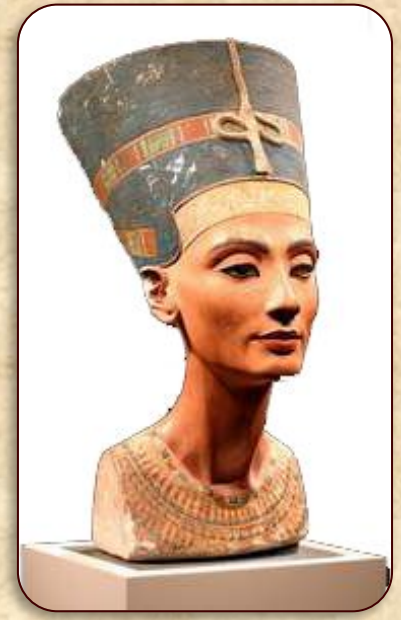

Жена Эхнатона Нефертити

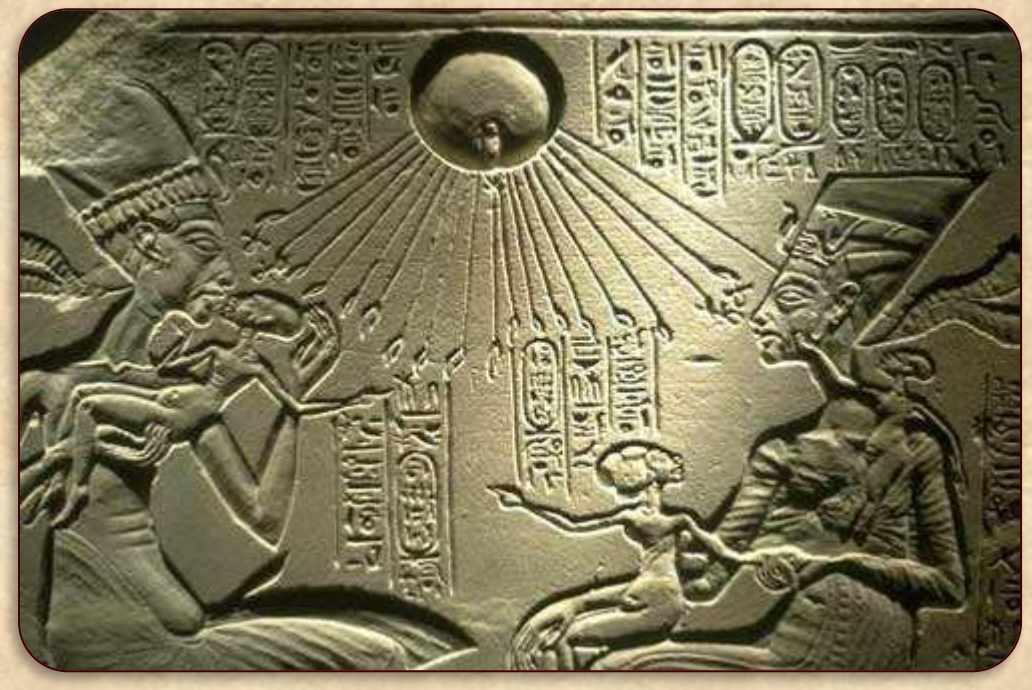

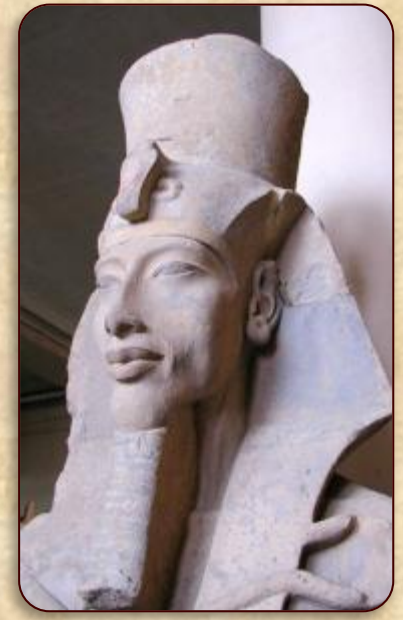

Фараон Эхнатон

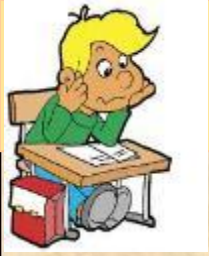

# ОТКРЫВАЕМ НОВЫЕ ЗНАНИЯ

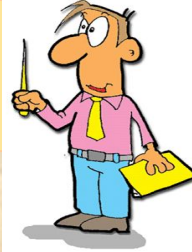

**РАСЦВЕТ МОГУЩЕСТВА ДРЕВНЕГО ЕГИПТА ПРОДОЛЖАЛСЯ ОКОЛО ПЯТИ СТОЛЕТИЙ.**

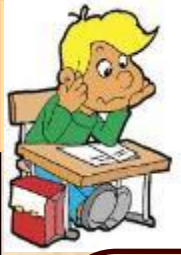

# ПРИМЕНЯЕМ НОВЫЕ ЗНАНИЯ

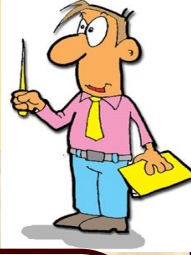

Как вы думаете, справедливо ли, что одна страна обеспечивает своё могущество за счёт других?

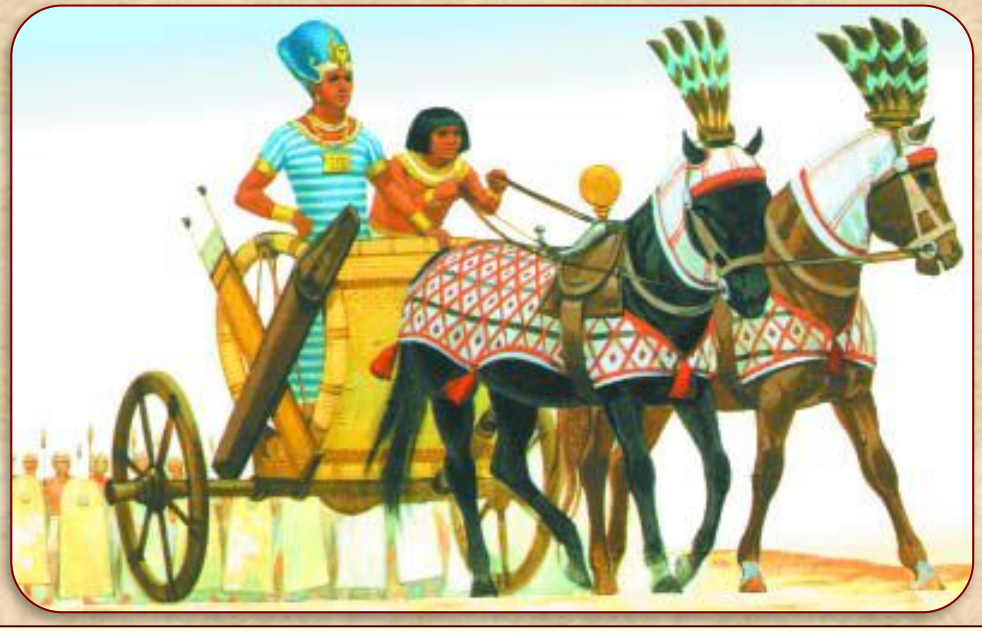

Фараон на колеснице. Соврем. рисунок

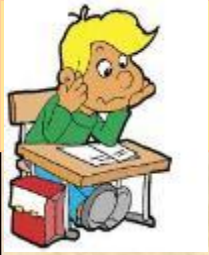

# ПРИМЕНЯЕМ НОВЫЕ ЗНАНИЯ

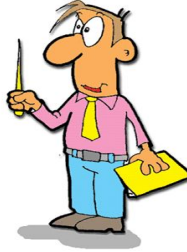

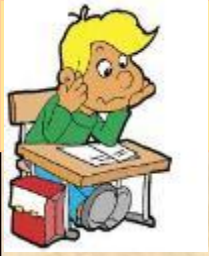

**Необходимый уровень.** Укажи названия стран-соседей Древнего Египта: Аравия, Сирия, Палестина, Финикия, Нубия. (Расставь соответствующие цифры.)

Обведи красным цветом направления военных походов Тутмоса III и закрась светло-зелёным цветом территорию Египетского царства к 1500 года до н.э.

**Повышенный уровень.** Придумай и нанеси на карту условные обозначения, доказывающие расцвет Египта. Запиши их в легенду карты.

# ПРИМЕНЯЕМ НОВЫЕ ЗНАНИЯ

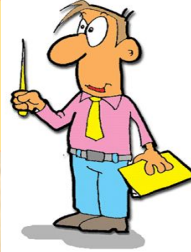

1. Аравия
2. Сирия
3. Палестина
4. Финикия
5. Нубия

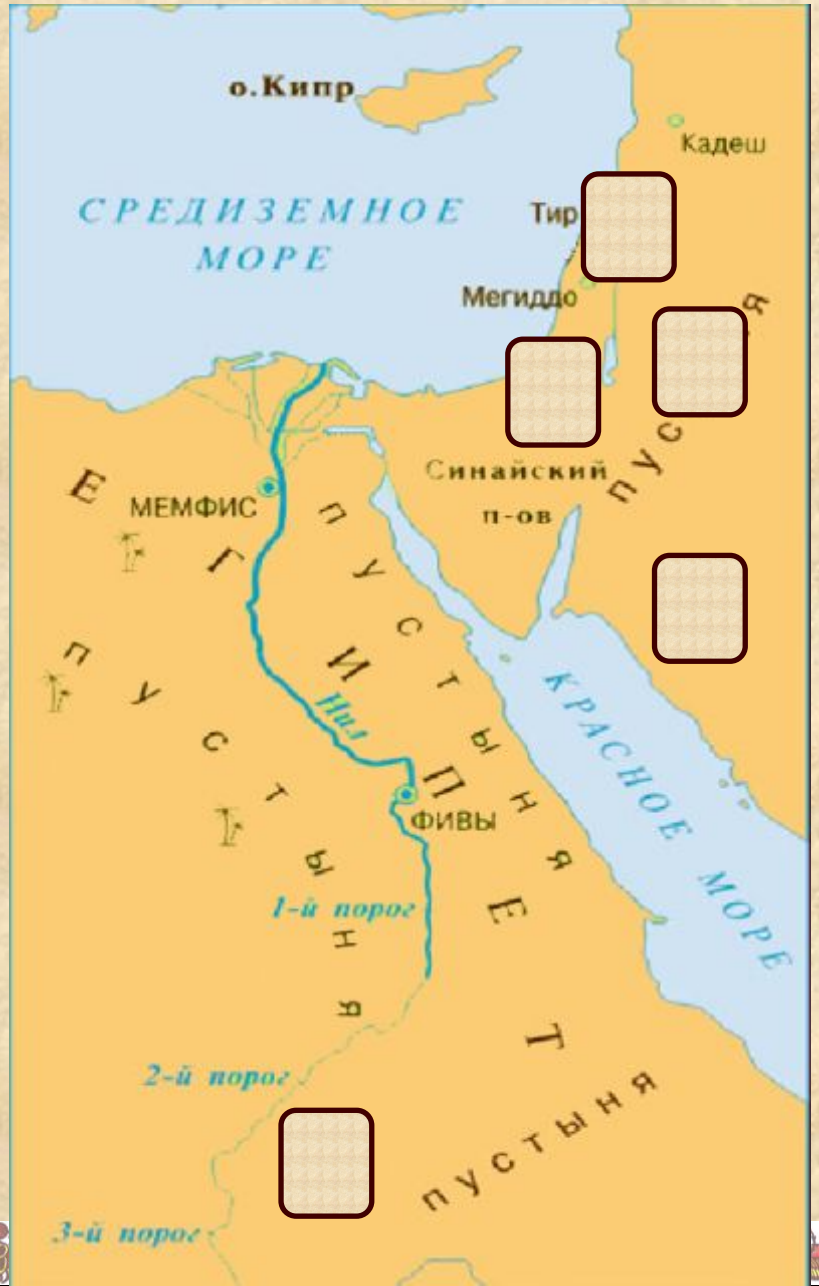


ЛЕГЕНДА

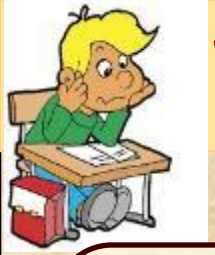

# ПРИМЕНЯЕМ НОВЫЕ ЗНАНИЯ

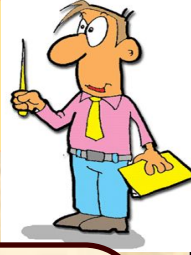

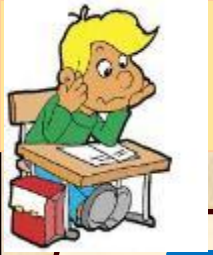

**Необходимый уровень.** Расставь события и явления в правильной последовательности (причины — следствия).

1. Строительство грандиозных дворцов и храмов в новой столице Египта — Фивах.
2. Завоевательные походы Тутмоса III.
3. Применение бронзы.
4. Развитие хозяйства.
5. Создание новой армии.

. . . → . . . → . . . → . . . → . . .

# ПРИМЕНЯЕМ НОВЫЕ ЗНАНИЯ

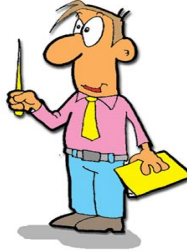

**Повышенный уровень.** Какой процесс здесь представлен — расцвет или упадок Древнего Египта? Приведи одно-два доказательства своей точки зрения.

| | |
|---|---|
| Позиция | Я считаю, что _____ _____, |
| Аргумент(ы) | потому что_____ _____ _____ _____ |

. . . → . . . → . . . → . . . → . . .