ЦАРСТВО ДРЕВНЕГО ЕГИПТА

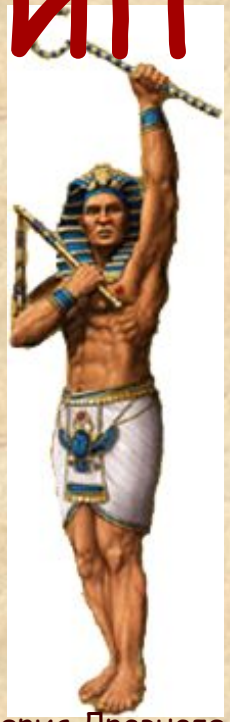

Образовательная система «Школа 2100».
Данилов Д.Д. и др. Всеобщая история. 5-й класс. История Древнего мира. §7
Автор презентации: Казаринова Н.В. (учитель, г. Йошкар-Ола)

© ООО «Баласс», 2012

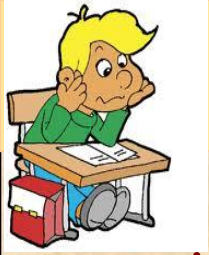

ОПРЕДЕЛЯЕМ ПРОБЛЕМУ

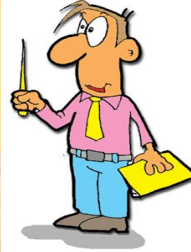

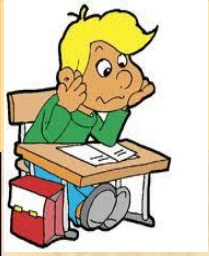

— Интересно, а кто создал Египет? Наверное, египтяне считали, что это сделали боги?

— Нет, египтяне «отцом» называли реку Нил, и с ними был согласен греческий историк Геродот.

— Сравни мнение Антошки и факт, приведённый Источниковедом.

— Какой возникает вопрос? Сравни его с авторским.

ОПРЕДЕЛЯЕМ ПРОБЛЕМУ

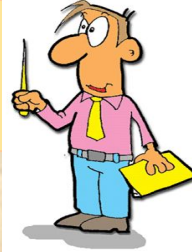

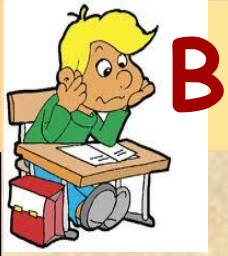

ВАША ФОРМУЛИРОВКА ПРОБЛЕМЫ МОЖЕТ НЕ СОВПАДАТЬ С АВТОРСКОЙ. ПОЖАЛУЙСТА, ВЫБЕРИТЕ В КЛАССЕ ТУ ФОРМУЛИРОВКУ, КОТОРАЯ ВАМ НАИБОЛЕЕ ИНТЕРЕСНА!

ВСПОМИНАЕМ ТО, ЧТО ЗНАЕМ

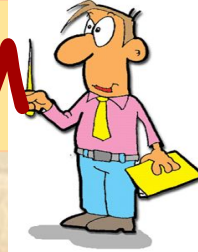

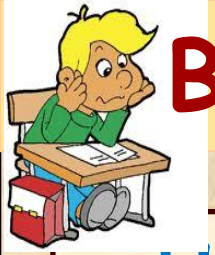

- Объясни значения слов: цивилизация, государство. (Словарь)

- Как меняется общество при переходе к цивилизации? (§5-6)

- Как орошаемое земледелие изменило жизнь людей? (§6)

ВСПОМИНАЕМ ТО, ЧТО ЗНАЕМ

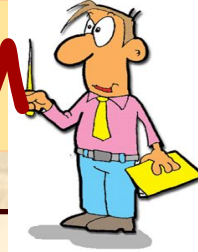

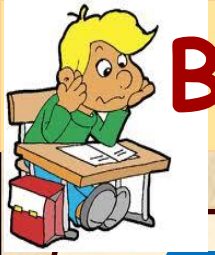

Необходимый уровень. Расставь события в правильной последовательности (причины – следствия).

1. Расслоение общества на знатных и незнатных общинников.
2. Объединение соседских общин для строительства оросительной системы.
3. Образование больших поселений – центры власти, хозяйства и религии.

. . . → . . . → . . .

ВСПОМИНАЕМ ТО, ЧТО ЗНАЕМ

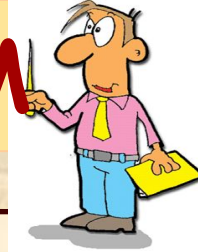

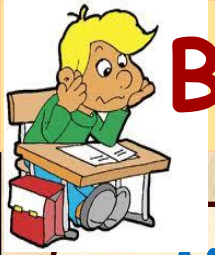

Повышенный уровень. Какой процесс здесь представлен: расцвета или упадка цивилизации? Запиши одно доказательство своего утверждения.

Здесь представлен процесс _____

_____,

потому что _____

_____

_

_____ . . . → _____ . . . → _____ . . .

ВСПОМИНАЕМ ТО, ЧТО ЗНАЕМ

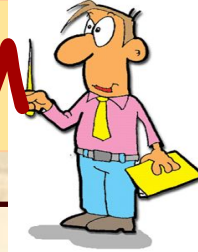

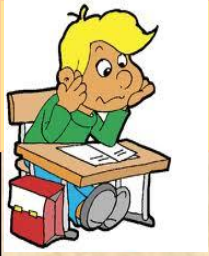

Максимальный уровень. Какой процесс здесь представлен: расцвета или упадка цивилизации? Запиши в таблицу два–три доказательства своего утверждения.

Здесь представлен процесс _____

_____,

потому что _____

_____

_

. . .	. . .	. . .

ОТКРЫВАЕМ НОВЫЕ ЗНАНИЯ

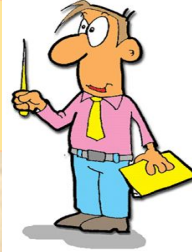

1. СТРАНА «ЧЁРНОЙ ЗЕМЛИ».

2. НА НОВУЮ СТУПЕНЬ.

3. «ДОМ ВЕЛИКИЙ».

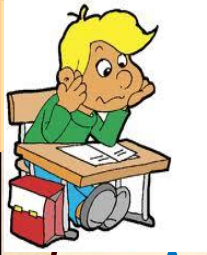

СТРАНА «ЧЁРНОЙ ЗЕМЛИ»

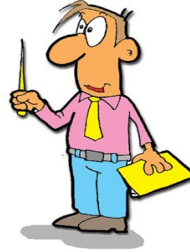

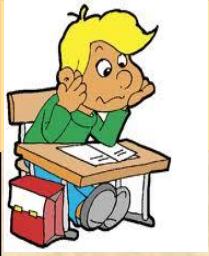

Необходимый уровень. По карте учебника «Цивилизация Древнего Египта» (с. 51) ответь на вопросы и запиши ответы в таблицу.

ВОПРОСЫ	ИНФОРМАЦИЯ
В какой части света возник Древний Египет?	
К каким морям можно попасть из Египта?	
Каковы природные особенности Нильской долины? Что здешние жители могут продавать, а что должны покупать?	

СТРАНА «ЧЁРНОЙ ЗЕМЛИ»

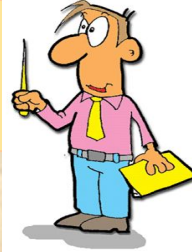

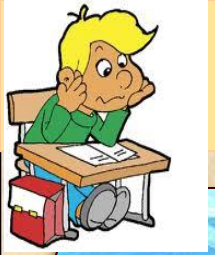

- Раздели природные условия Египта на благоприятные и неблагоприятные для первобытных земледельцев.

- Сделай вывод о роли реки Нил. (Используй продуктивное чтение — см. пример на с. 9.)

СТРАНА «ЧЁРНОЙ ЗЕМЛИ»

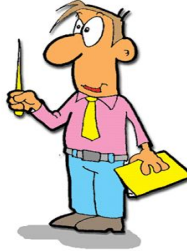

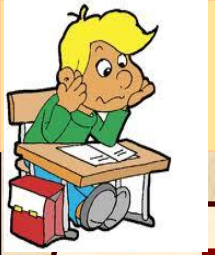

В доме египетского земледельца.

- Определи, как Нил влияет на жизнь семьи Пепе.

НА НОВУЮ СТУПЕНЬ

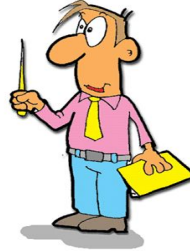

- Докажи, что египтяне взошли на ступень цивилизации.
- Объясни, как им в этом помог Нил.

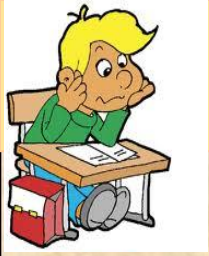

Цивилизация Древнего Египта

- хозяйство
- власть
- деление общества
- культура

НА НОВУЮ СТУПЕНЬ

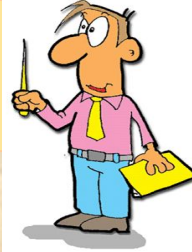

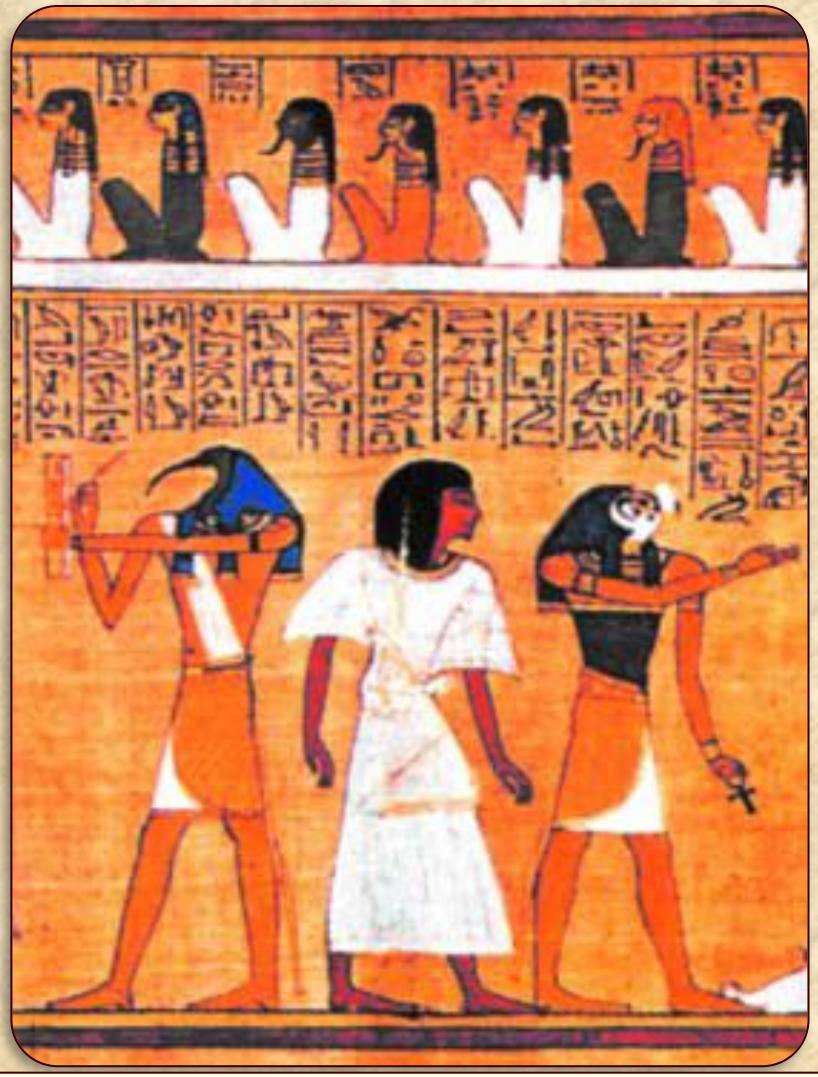

Папирус с египетскими иероглифами.

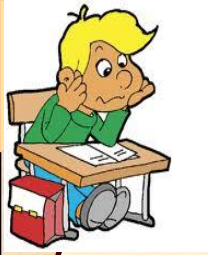

«ДОМ ВЕЛИКИЙ».

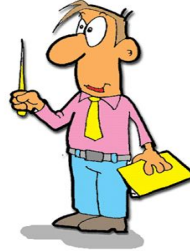

- Докажи, что власть фараона — это деспотия. Приведи один-два аргумента в подтверждение своей точки зрения.

Позиция	Я считаю, что _____ _____,
Аргумент(ы)	потому что_____ _____ _____ _____

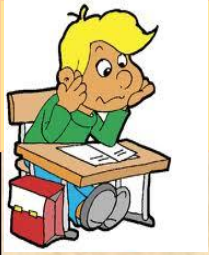

В переводе с греческого слово «деспот» означает господин – хозяин рабов.

«ДОМ ВЕЛИКИЙ».

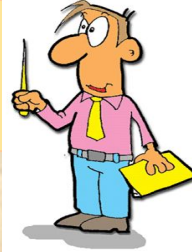

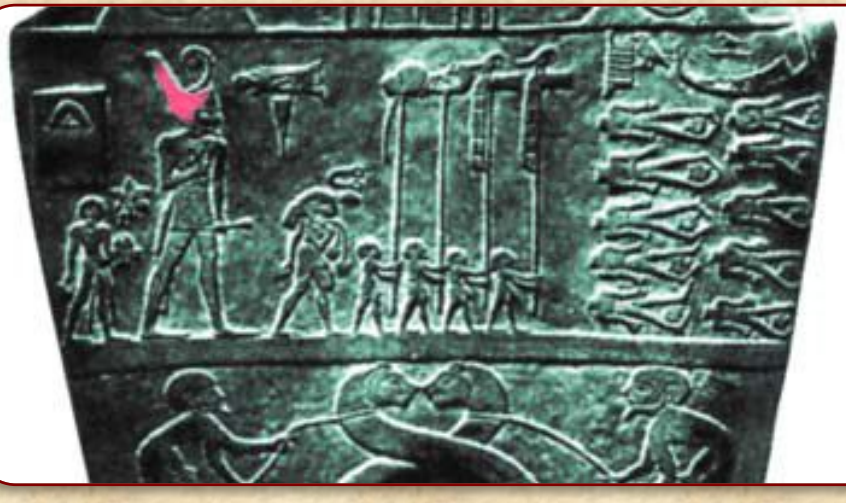

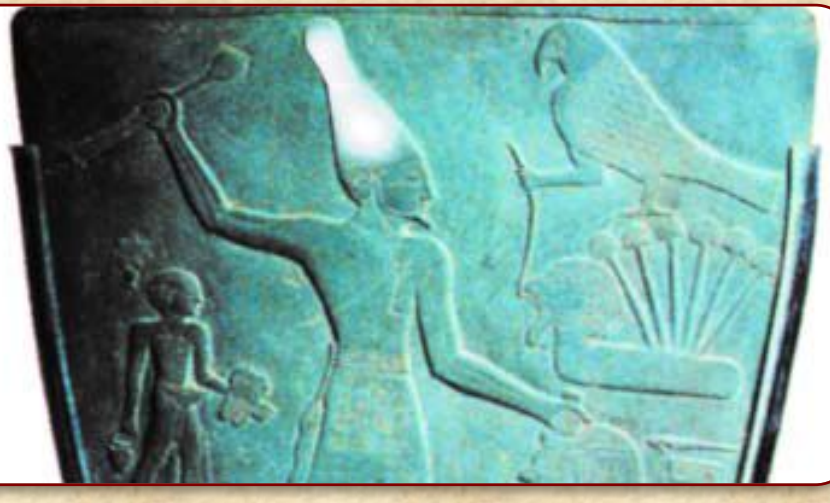

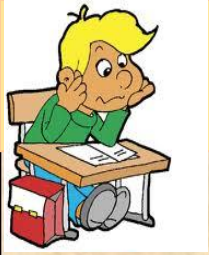

Царь в красной короне Нижнего Египта со своими воинами идёт в поход. Перед ними 10 обезглавленных трупов.

Царь в белой короне Верхнего Египта. Его покровитель сокол — бог Гор — оплетает верёвкой папирус — символ Нижнего Египта.

«ДОМ ВЕЛИКИЙ»

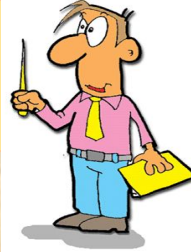

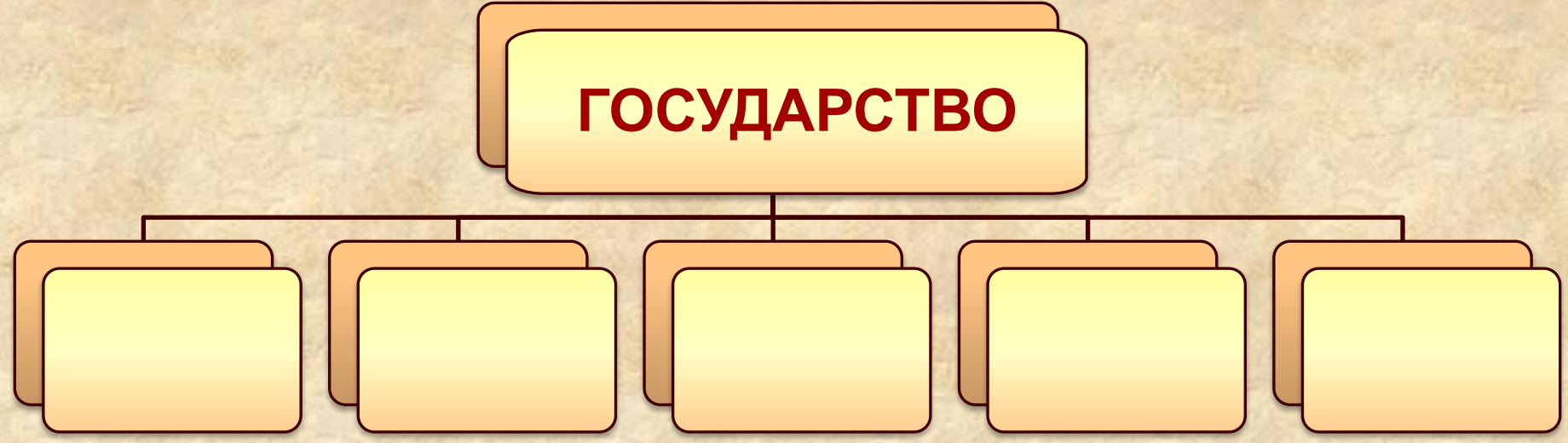

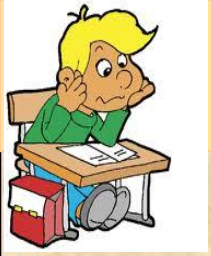

Необходимый уровень. Используя словарь учебника, впиши в пустые прямоугольники признаки государства.

«ДОМ ВЕЛИКИЙ»

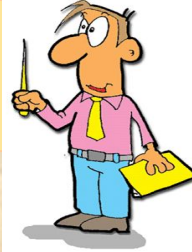

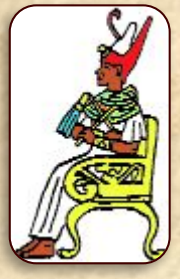

законы

законы

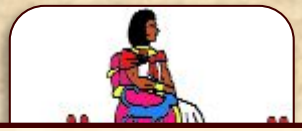

- Докажи, что в Египте сложились все признаки государства.
- Сравни власть фараона и вождя племени (с. 36).

Армия

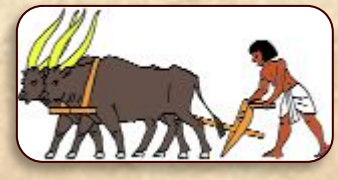

Общины земледельцев и горожан

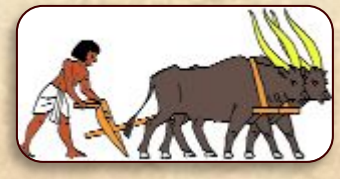

Рабы

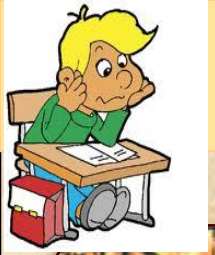

«ДОМ ВЕЛИКИЙ»

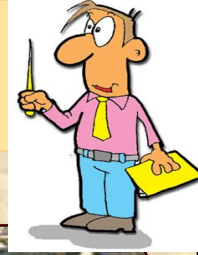

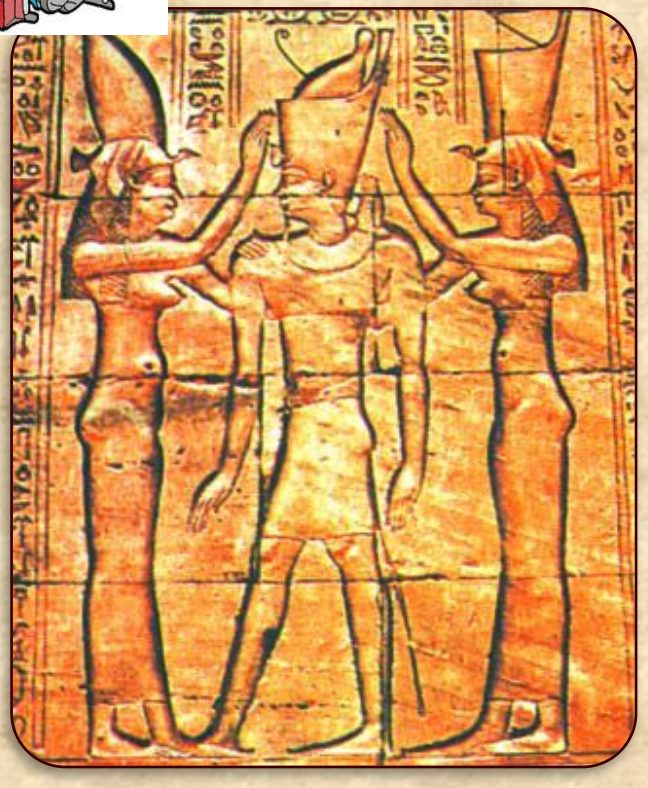

Богини коронуют фараона. Древнеегипетс-кий рельеф.

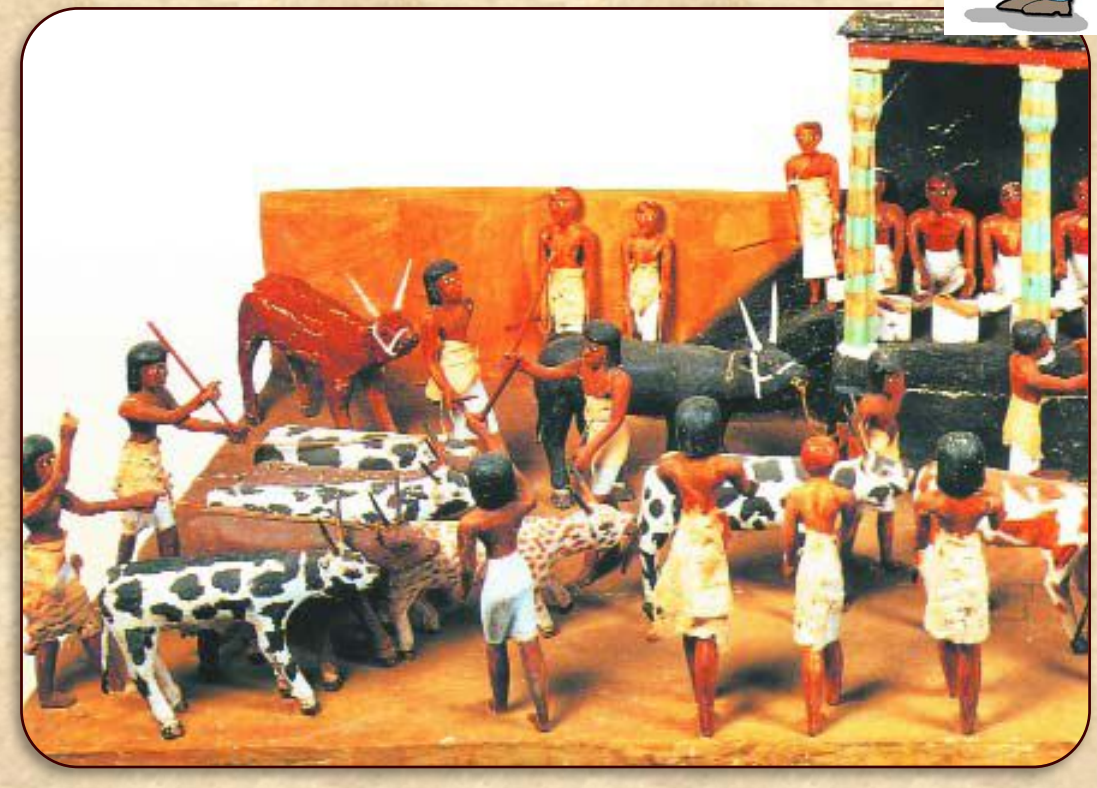

Подсчёт скота и налогов у общинников. Деревянные фигурки из гробницы. 2000 лет до н.э.

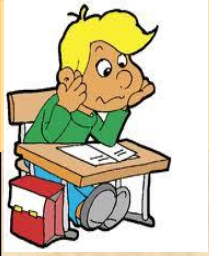

ОТКРЫВАЕМ НОВЫЕ ЗНАНИЯ

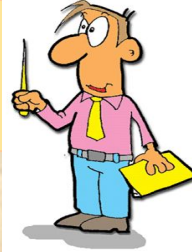

ЖИТЕЛИ ДРЕВНЕГО ЕГИПТА СОЗДАЛИ ГОСУДАРСТВО, ВЗОШЛИ НА СТУПЕНЬ ЦИВИЛИЗАЦИИ.

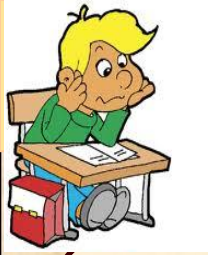

ПРИМЕНЯЕМ НОВЫЕ ЗНАНИЯ

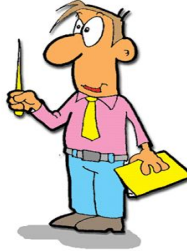

Какие порядки, существовавшие в Древнем Египте, неприменимы в жизни современного общества?

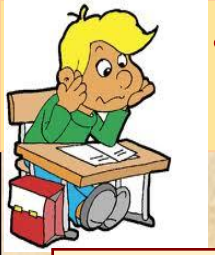

Позиция	Я считаю, что _____ _____,
Аргумент(ы)	потому что_____ _____ _____ _____

ПРИМЕНЯЕМ НОВЫЕ ЗНАНИЯ

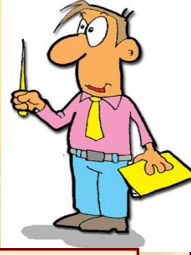

5 тыс. до н.э.	4 тыс. до н.э.	3 тыс. до н.э.	2 тыс. до н.э.

1 тысячелетие до н.э.										Наша эра	
X	IX	VIII	VII	VI	V	IV	III	II	I	1 тыс.	2 тыс.

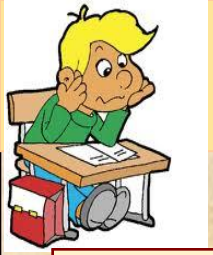

Необходимый уровень. Около 3000 года до н.э. царь Верхнего Египта завоевал Нижний Египет. Сделай соответствующую отметку — **1** на ленте времени.

ПРИМЕНЯЕМ НОВЫЕ ЗНАНИЯ

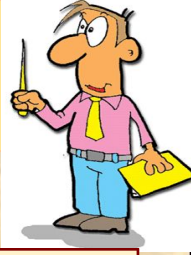

5 тыс. до н.э.	4 тыс. до н.э.	3 тыс. до н.э.	2 тыс. до н.э.

1 тысячелетие до н.э.										Наша эра	
X	IX	VIII	VII	VI	V	IV	III	II	I	1 тыс.	2 тыс.

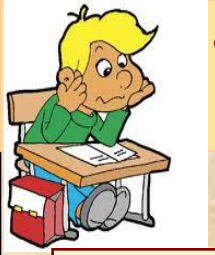

Повышенный уровень. Подсчитай, сколько веков назад произошло это событие.

ПРИМЕНЯЕМ НОВЫЕ ЗНАНИЯ

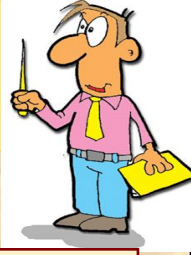

5 тыс. до н.э.	4 тыс. до н.э.	3 тыс. до н.э.	2 тыс. до н.э.

1 тысячелетие до н.э.										Наша эра	
X	IX	VIII	VII	VI	V	IV	III	II	I	1 тыс.	2 тыс.

Максимальный уровень. Отметь на ленте времени ещё какое-нибудь известное тебе событие — **2** из истории Древнего Египта, не изученное на уроках.