Ч А С Т Ь 1

РАЗДЕЛ III. Монументальная архитектура стран Древнего Востока (9 баллов)

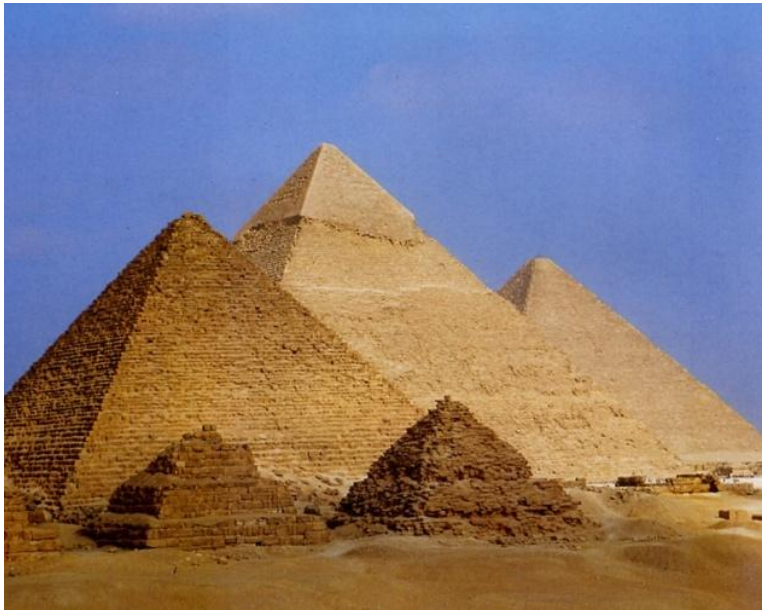

- **Как называется архитектурное сооружение, в какой стране и городе оно находится?**

Вариант ответа:

0. Пирамиды Микерина,Хеопса,Хефрена. Египет, Гиза

Как называется архитектурное сооружение, в какой стране и городе оно находится?

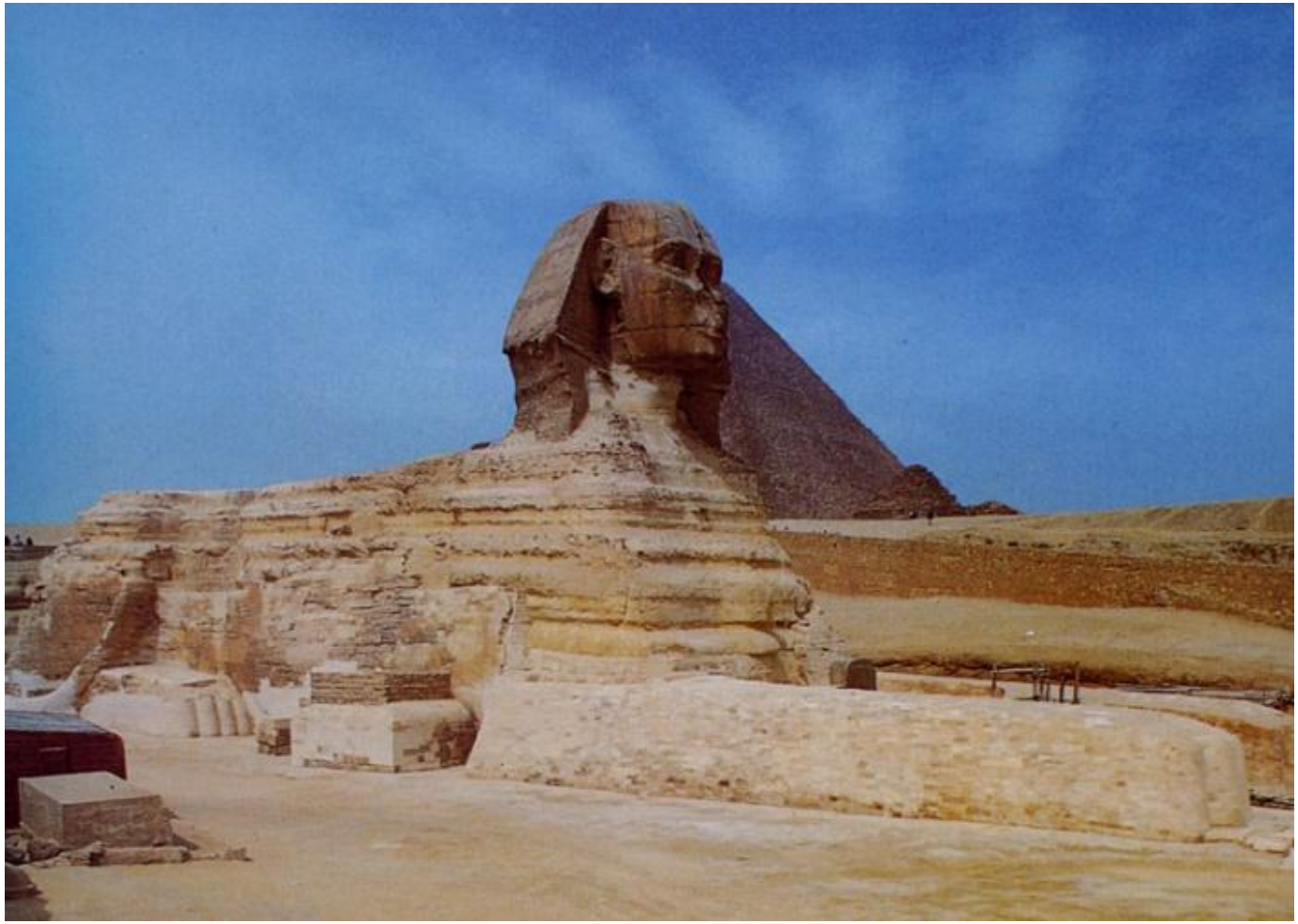

- 1

Как называется архитектурное сооружение, в какой стране и городе оно находится?

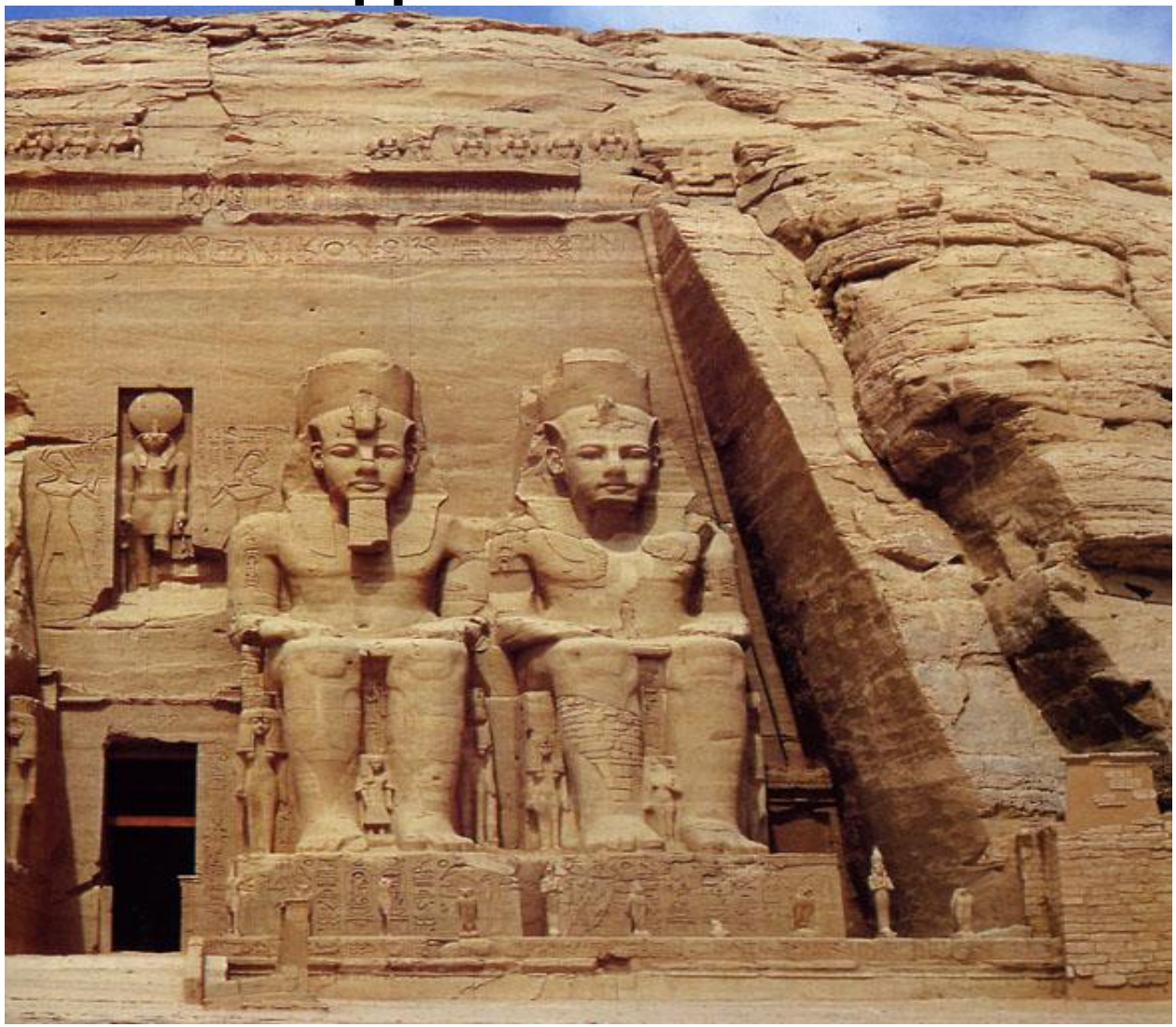

- 2

Как называется архитектурное сооружение, в какой стране и городе оно находится?

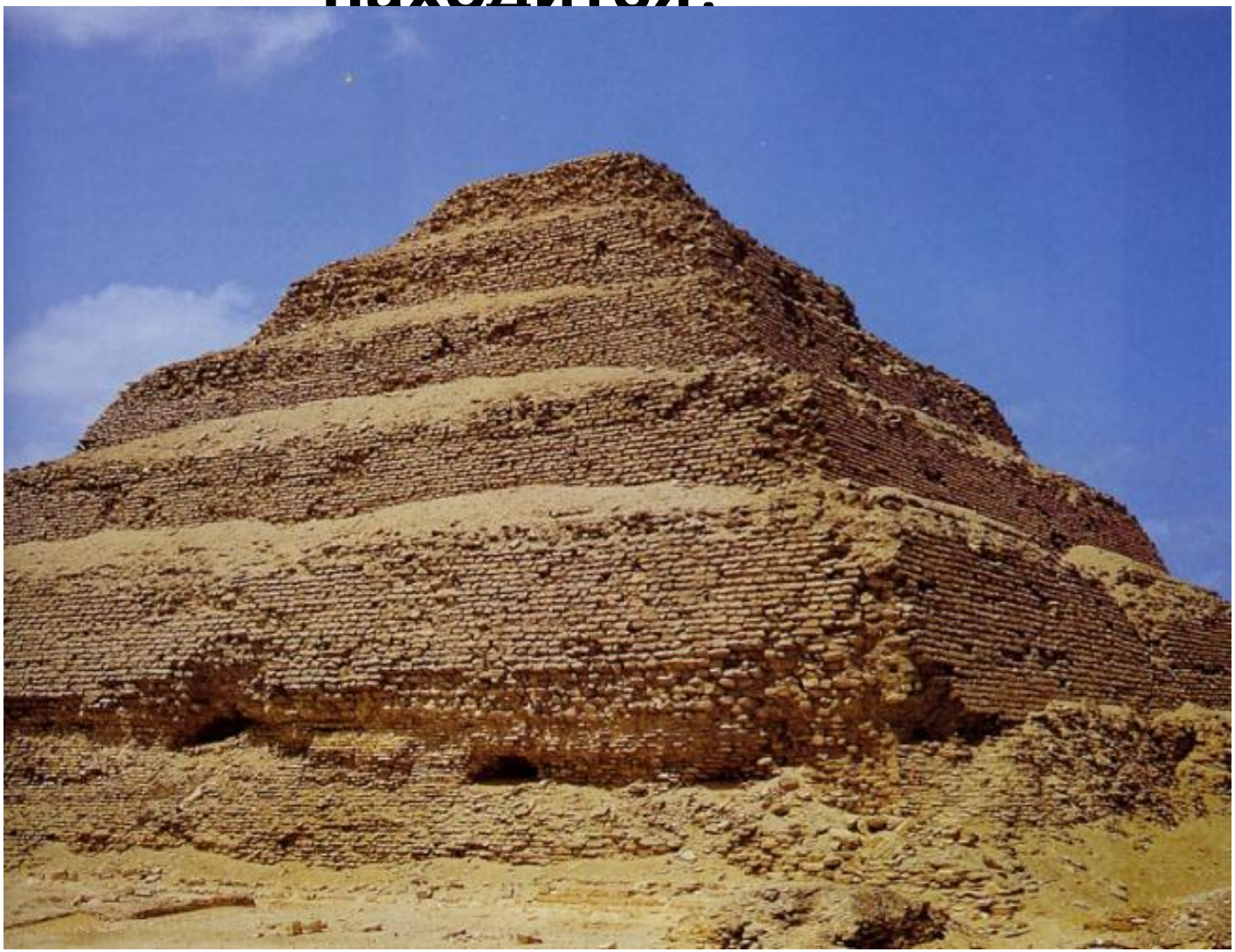

- 3

Как называется архитектурное сооружение, в какой стране и городе оно находится?

- 4

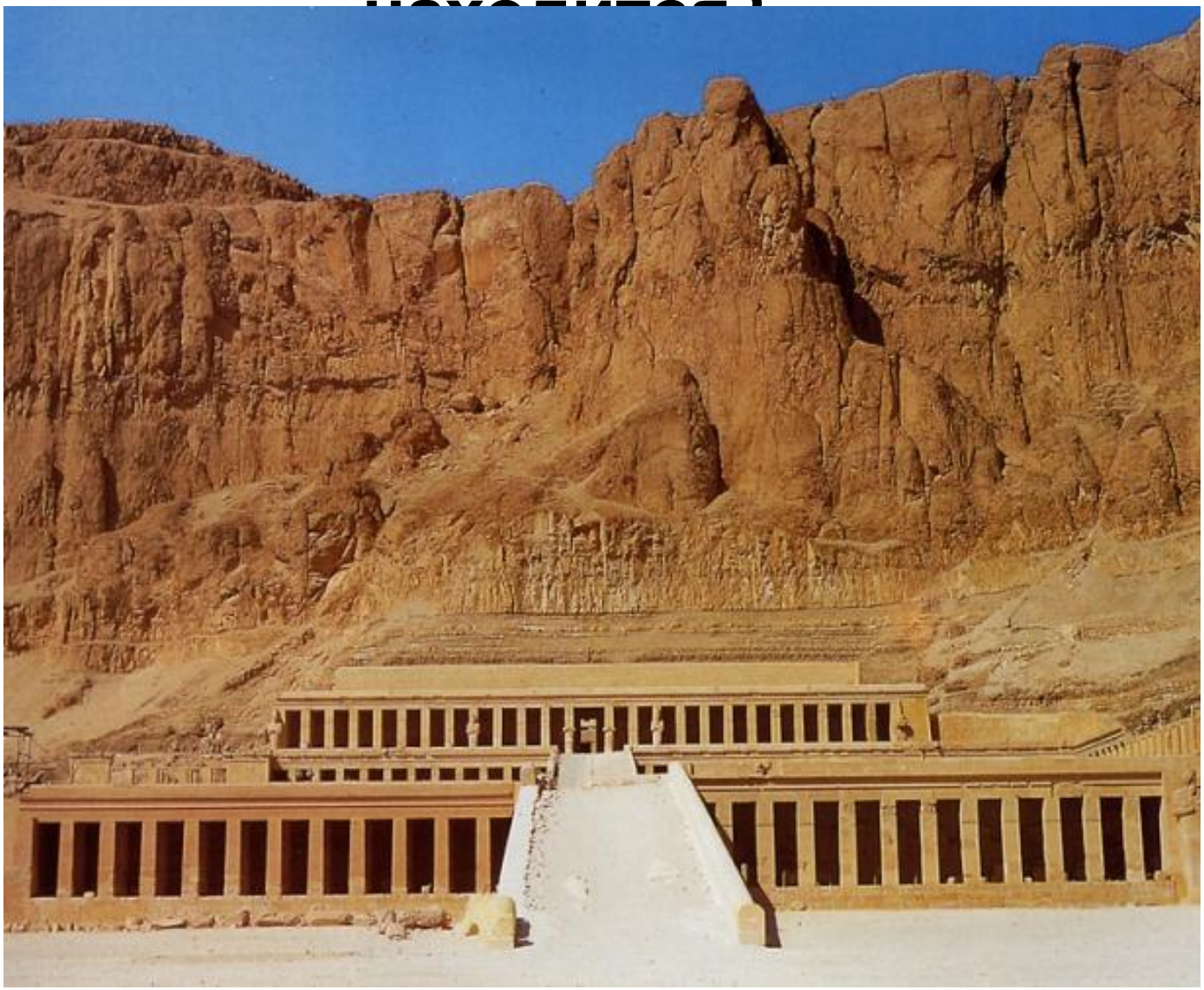

Как называется архитектурное сооружение, в какой стране и городе оно находится?

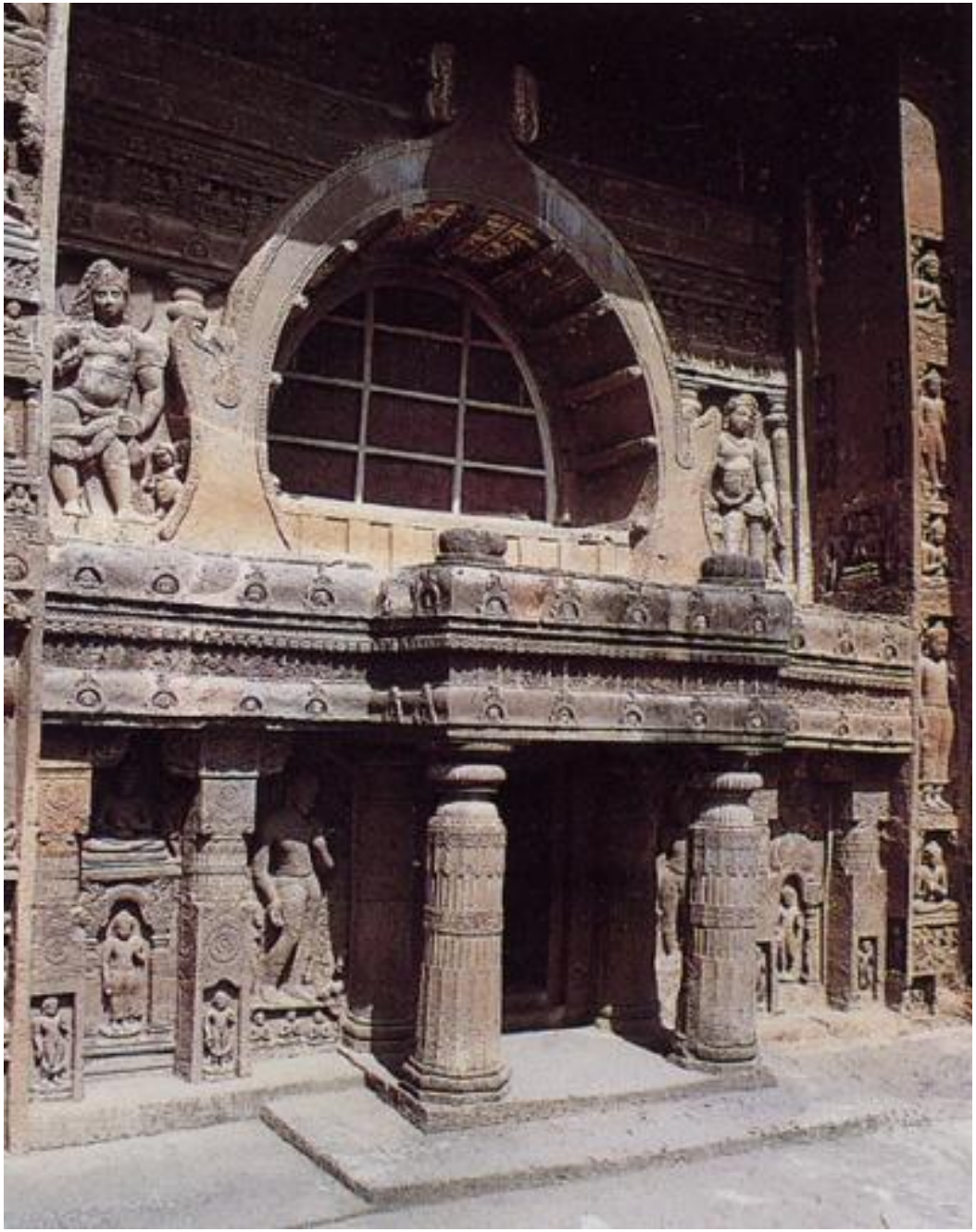

- 5

Как называется архитектурное сооружение, в какой стране и городе оно находится?

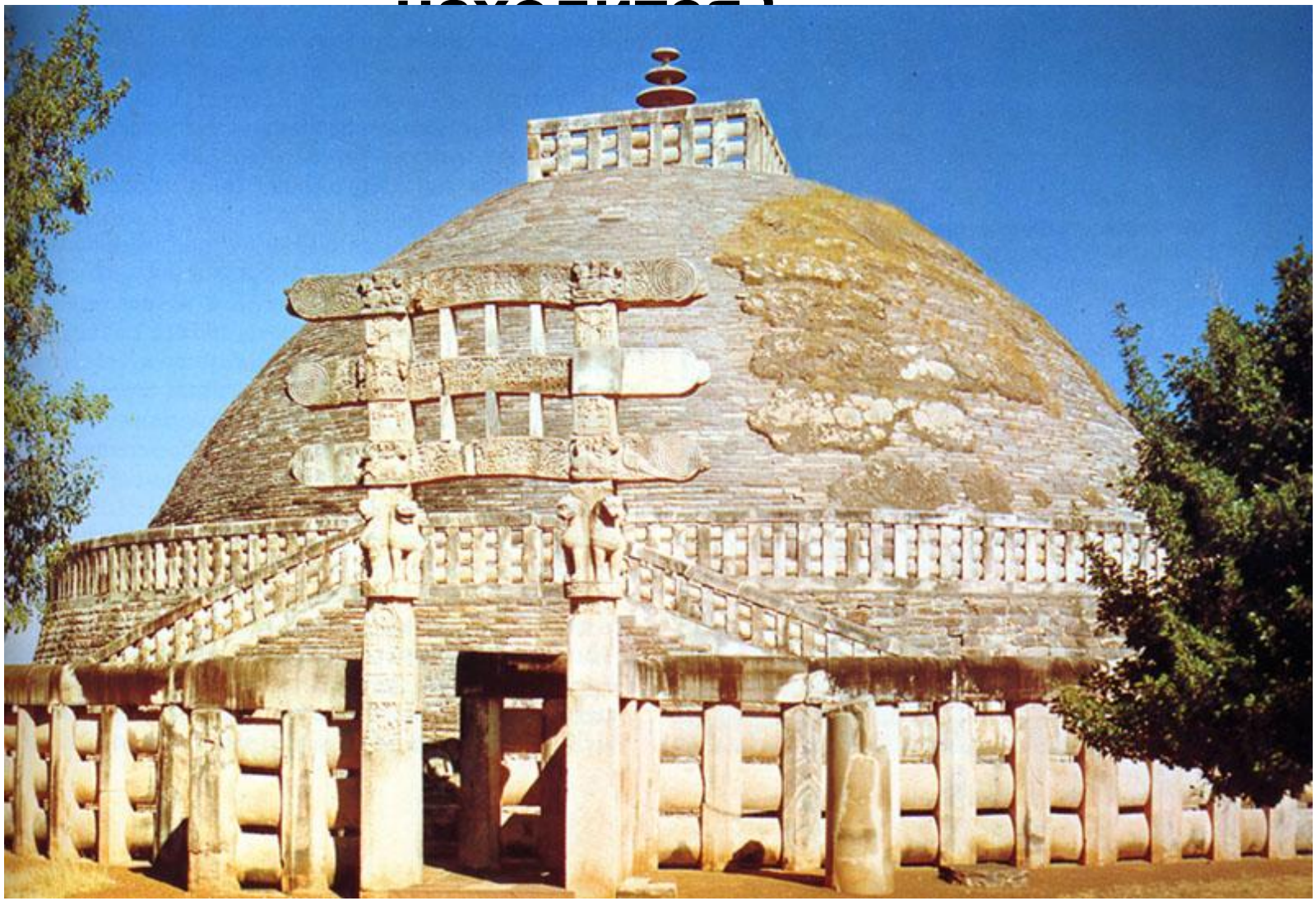

- 6

Как называется архитектурное сооружение, в какой стране и городе оно находится?

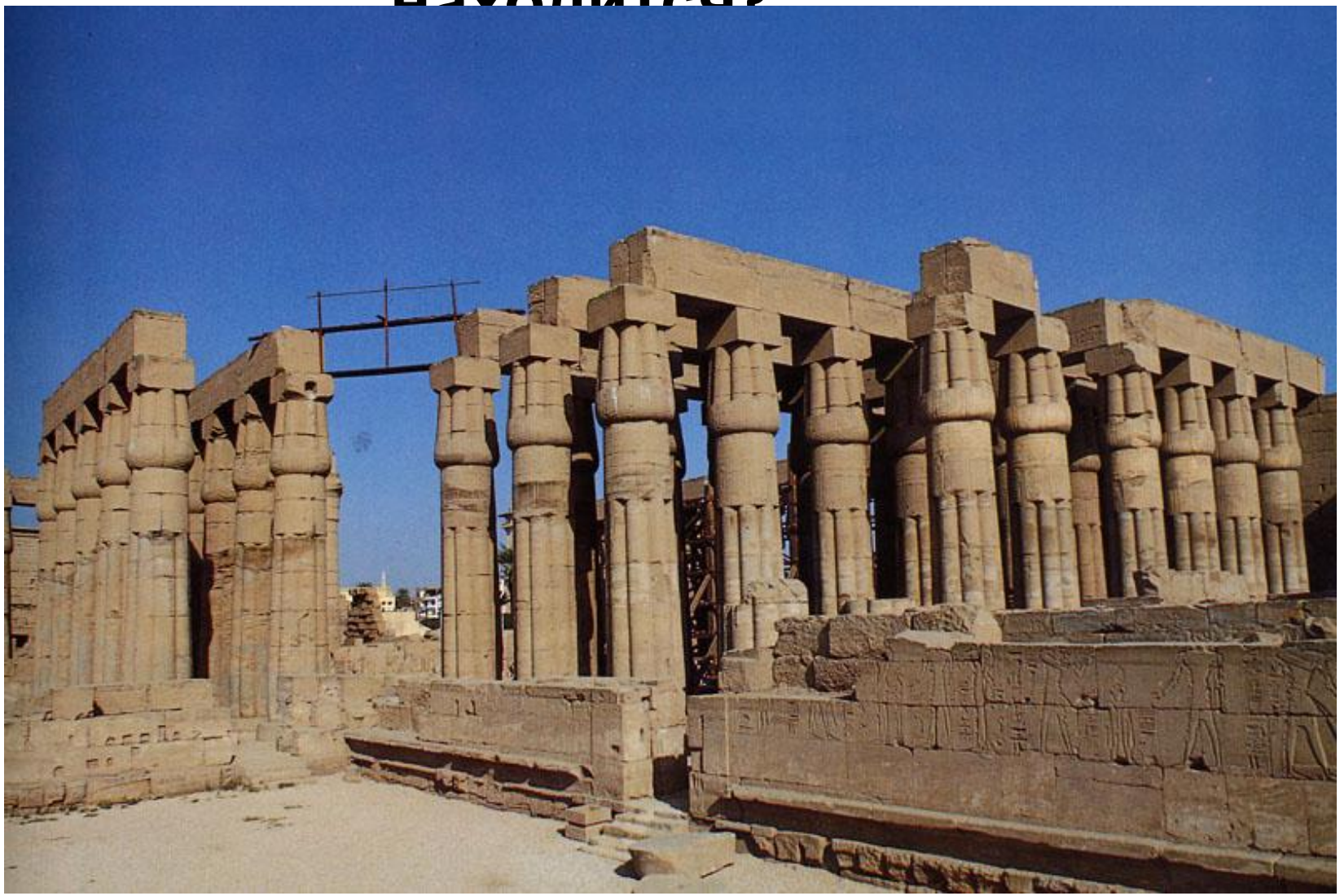

- 7

Как называется архитектурное сооружение, в какой стране и городе оно находится?

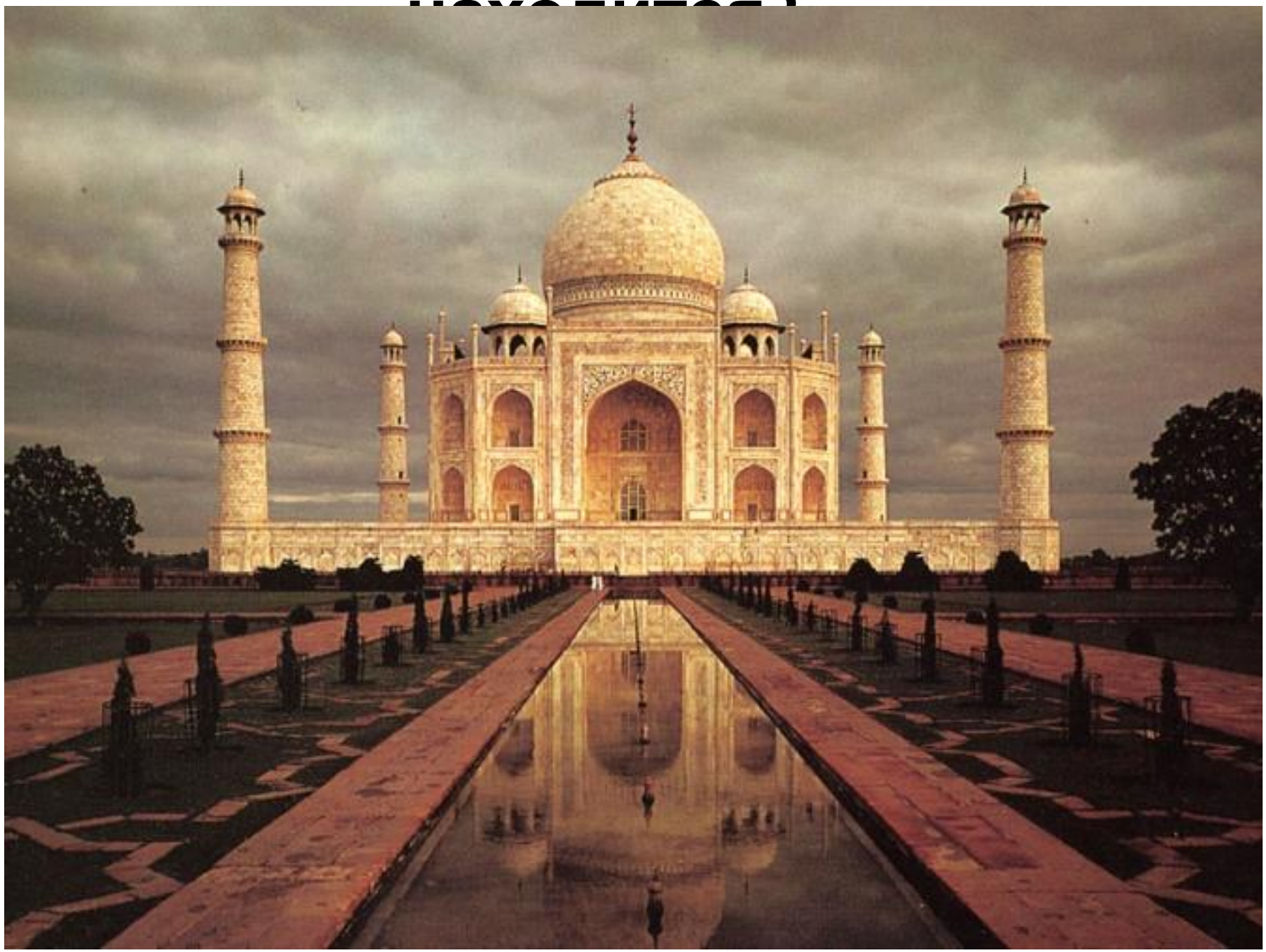

- 8

Как называется архитектурное сооружение, в какой стране и городе оно находится?

- 9

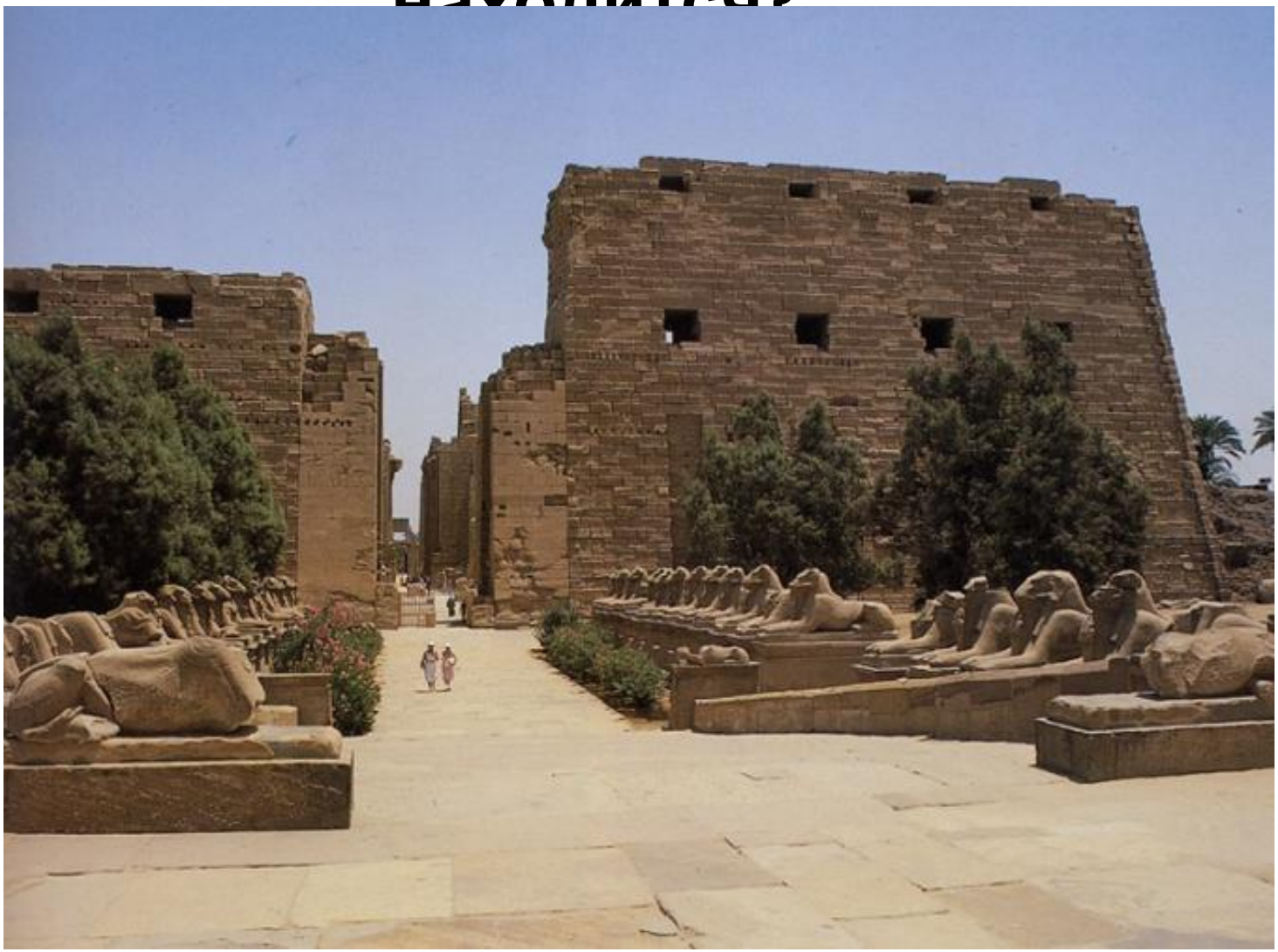

РАЗДЕЛ IV. Изобразительное искусство стран Древнего Востока.

(6 баллов+2 творческих балла)

Чье скульптурное изображение вы видите на снимке? Укажите название работы и страну.

- 1

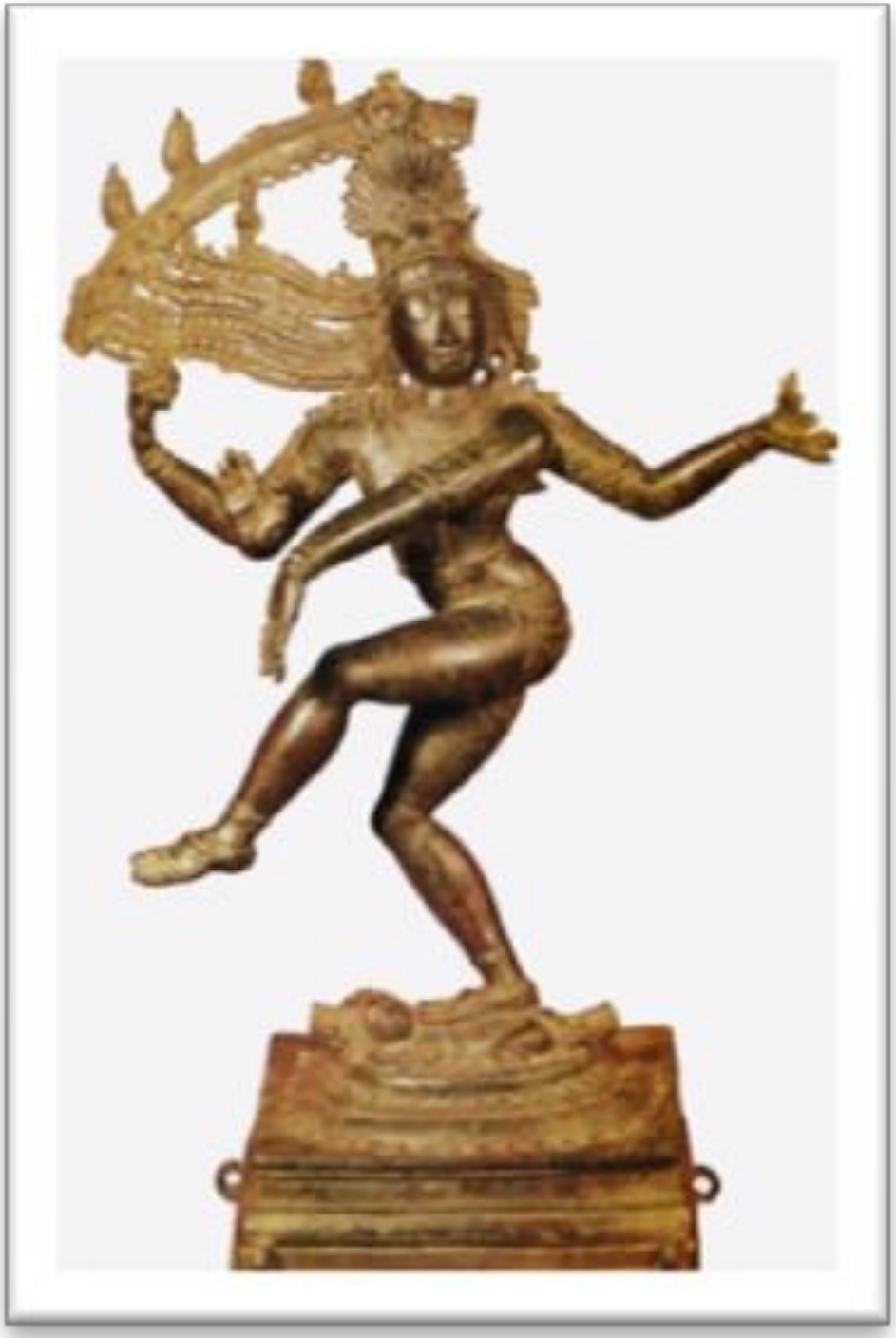

Чье скульптурное изображение вы видите на снимке? Укажите название работы и страну.

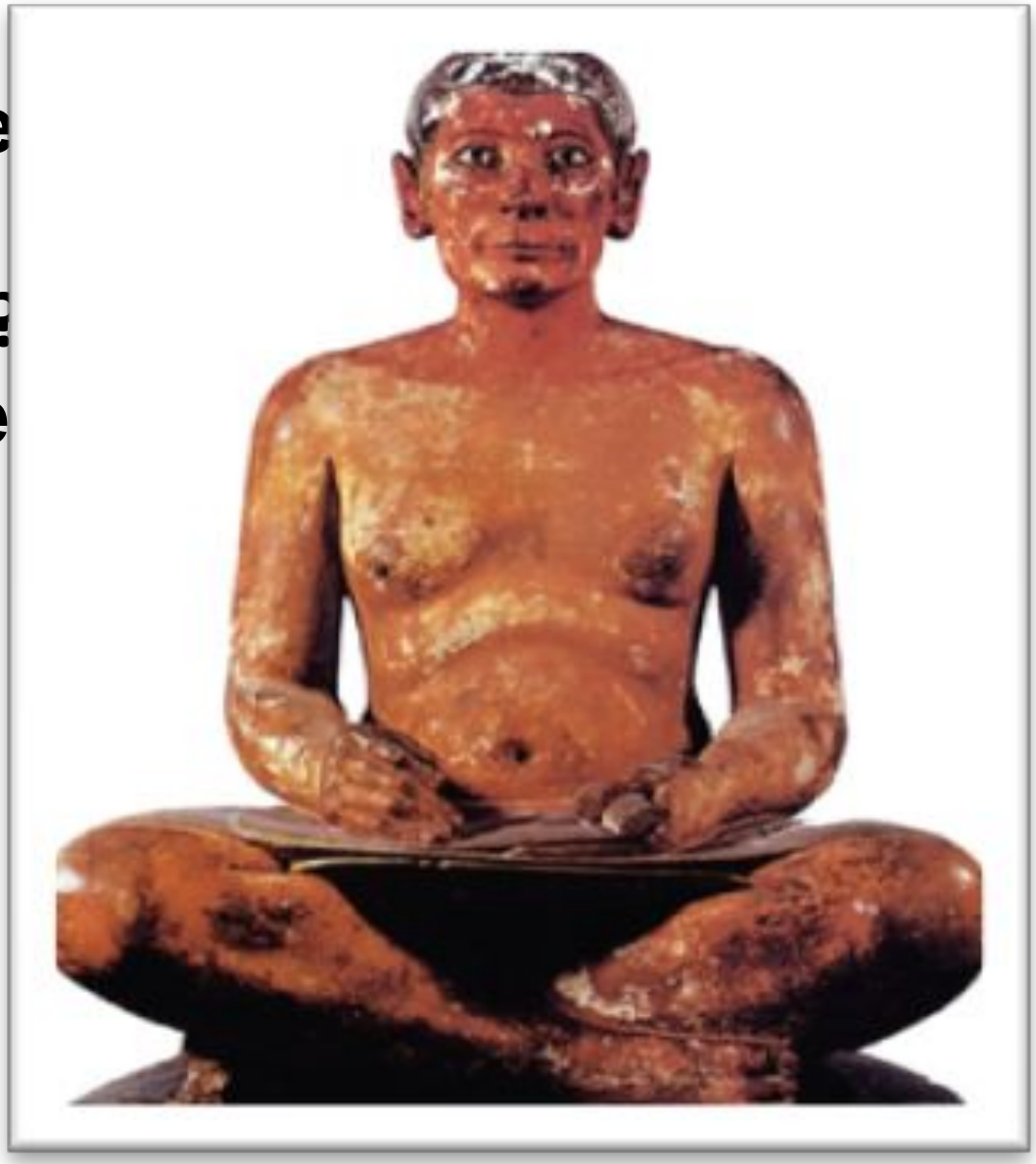

- 2

Чье скульптурное изображение вы видите на снимке? Укажите название работы и страну.

- 3

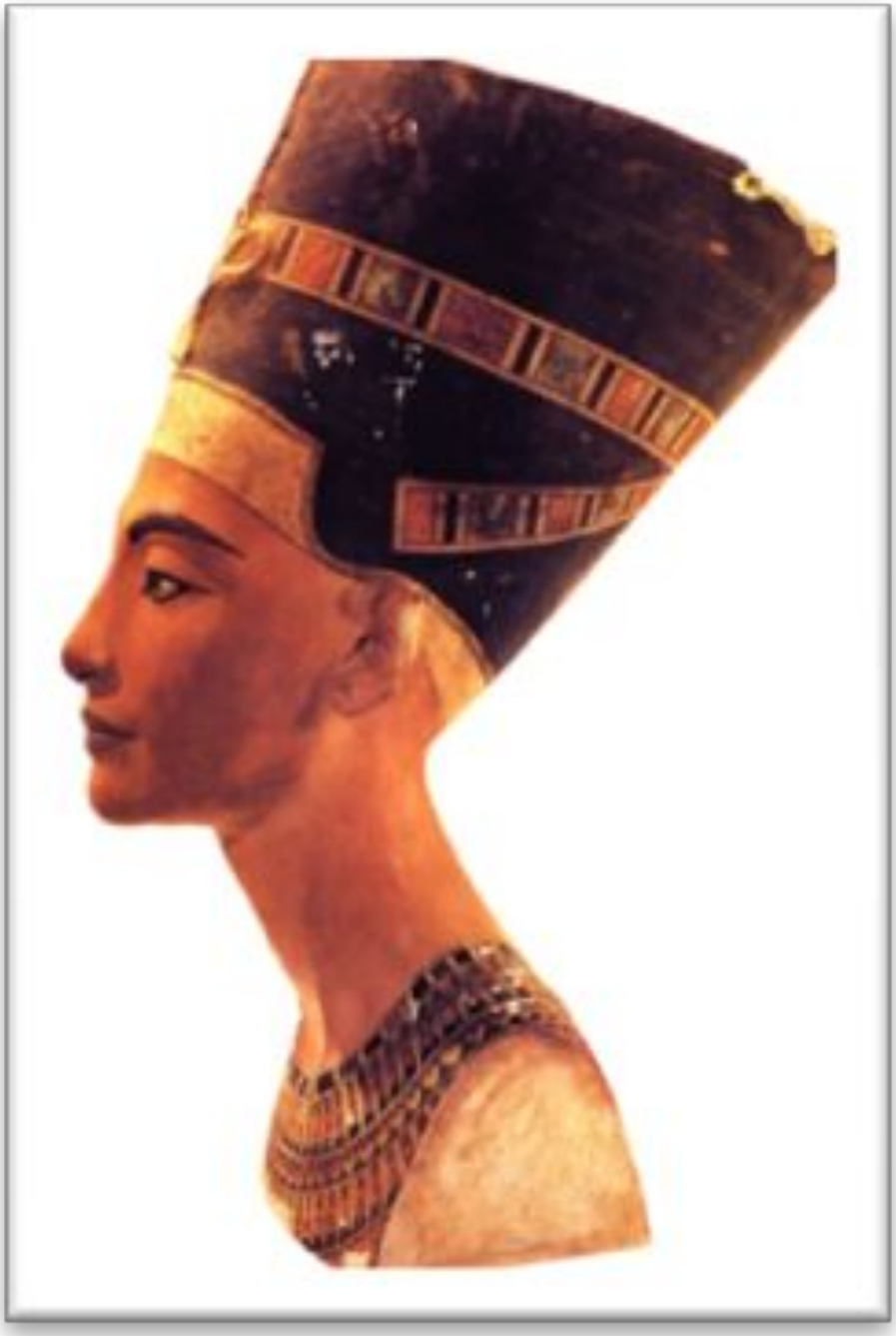

О каких видах деятельности человека рассказывают нам предложенные фрески Древнего Египта? Расскажите об одной из них.

4.

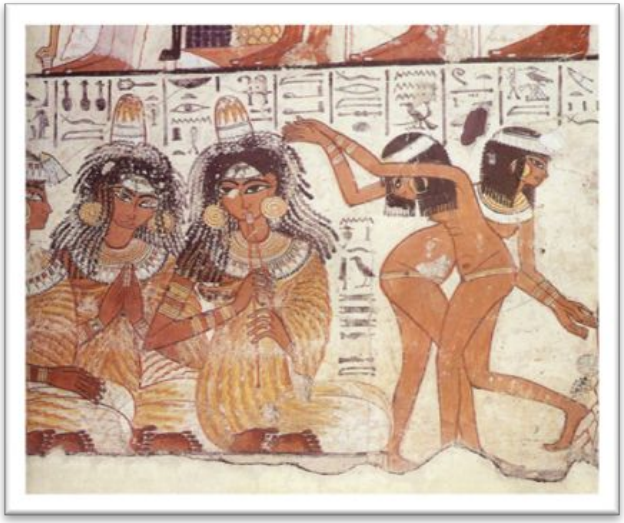

5.

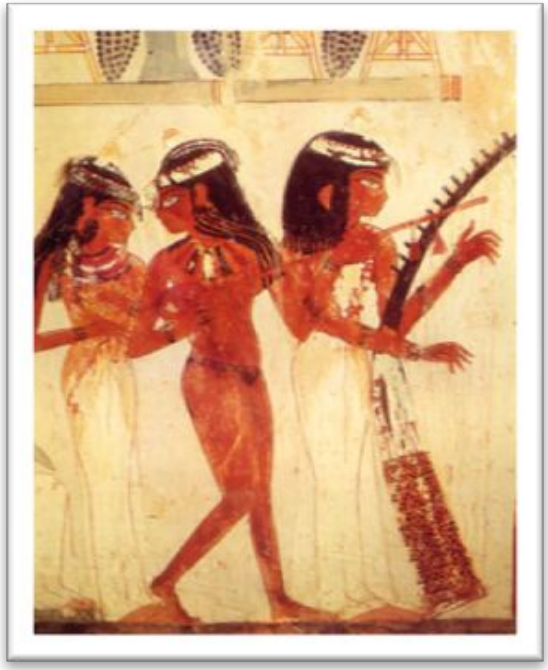

6.

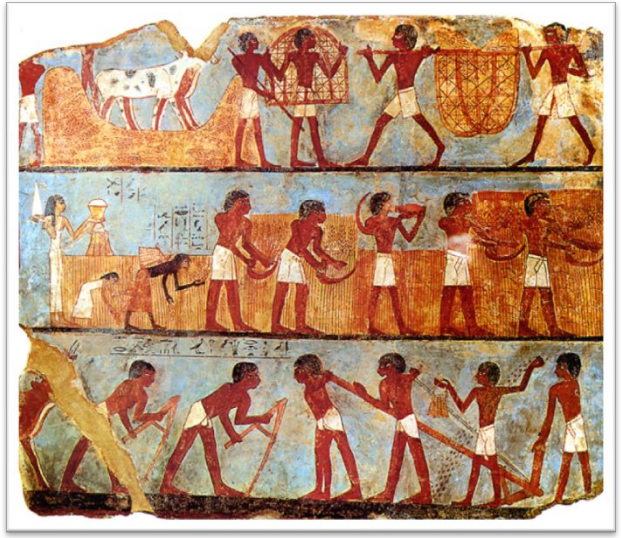

О каких видах деятельности человека рассказывают нам предложенные фрески Древнего Египта? Расскажите об одной из них.

- 4

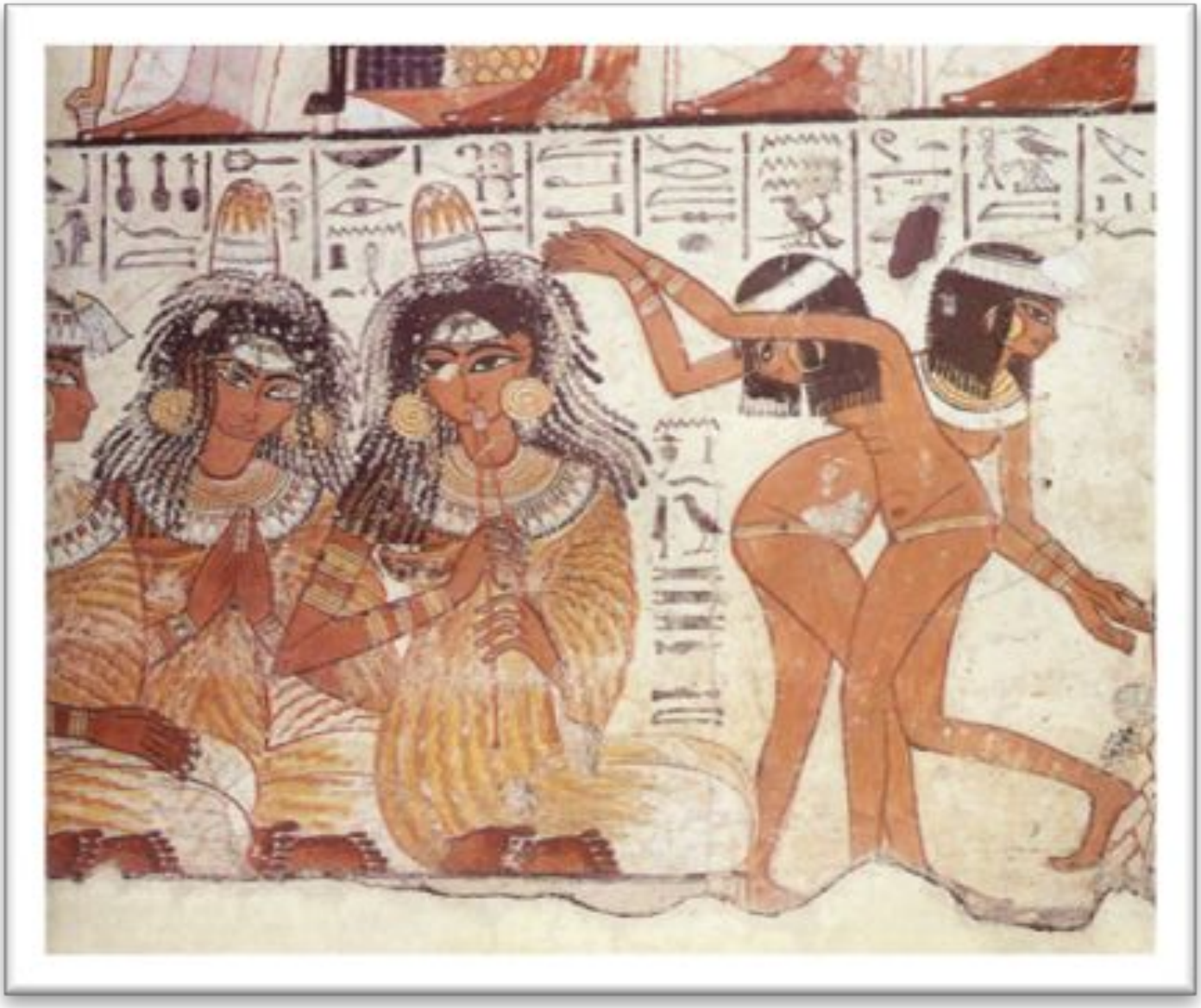

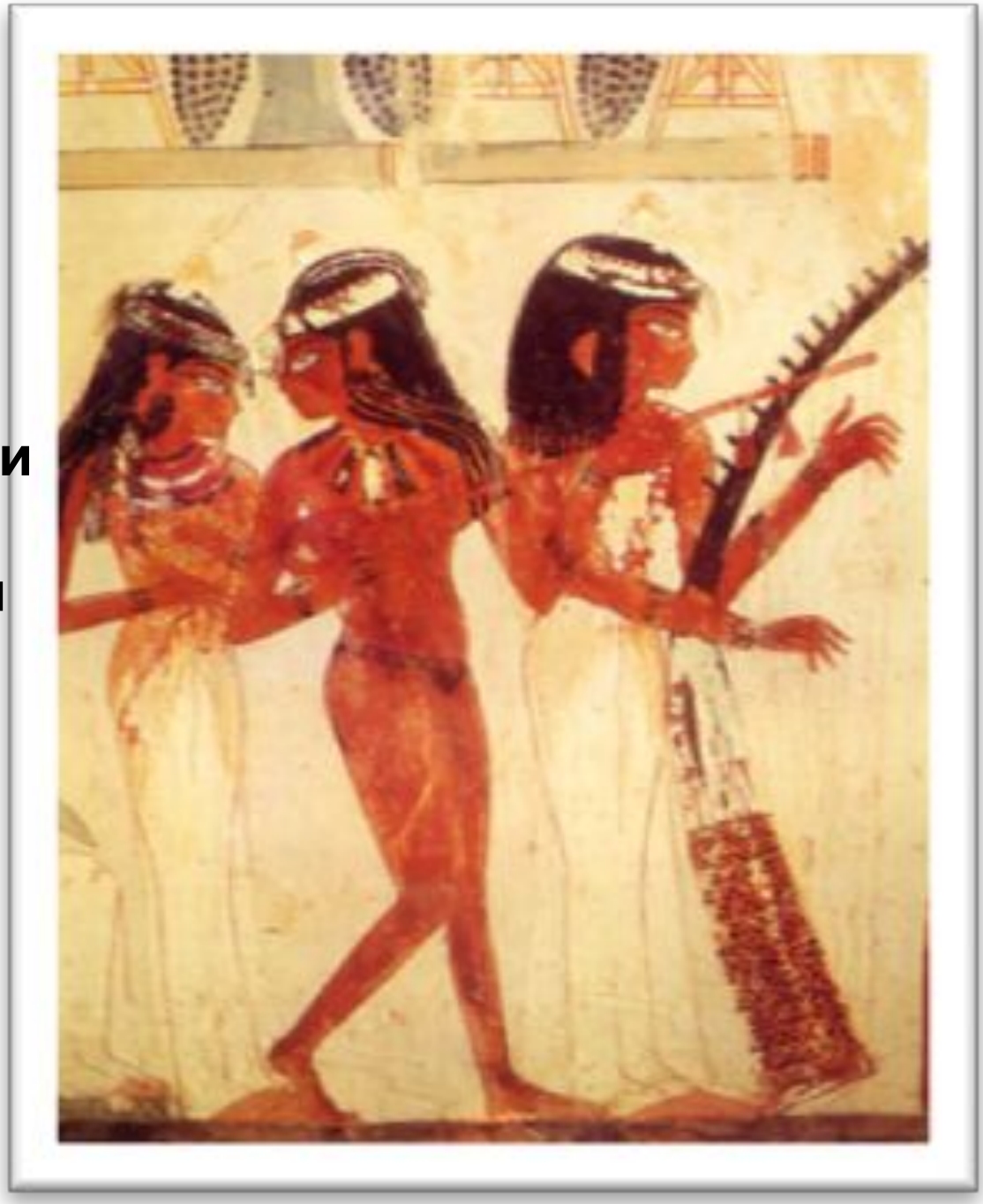

О каких видах деятельности человека рассказывают нам предложенные фрески Древнего Египта? Расскажите об одной из них.

- 5

О каких видах деятельности человека рассказывают нам предложенные фрески Древнего Египта? Расскажите об одной из них.

- 6

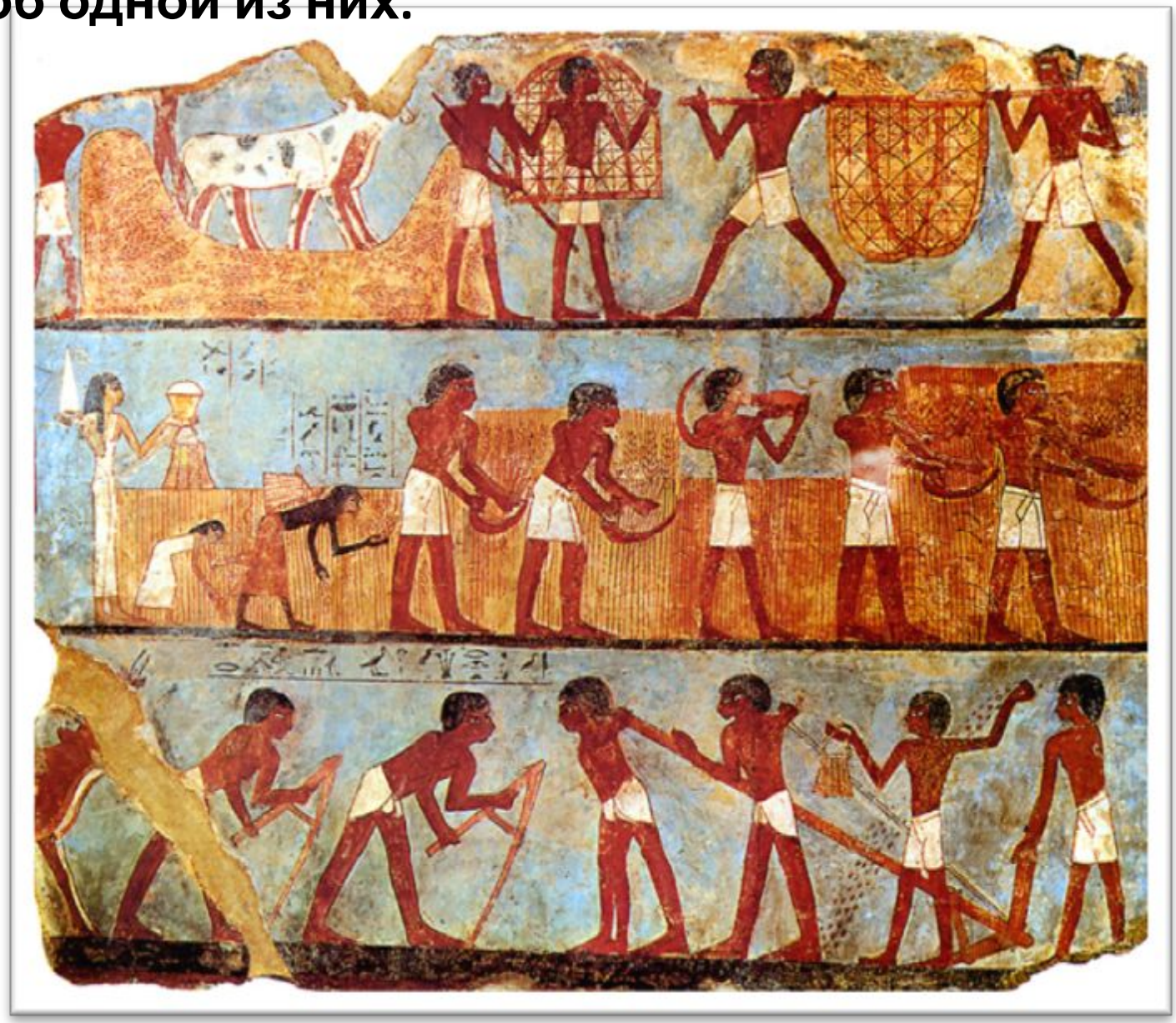

Часть 2
<u>Задание II. Живопись Китая</u>

- Назовите жанры китайской живописи.

- *За каждый правильный ответ 1 балл. Всего 3 балла.*

Назовите жанры китайской живописи.

- а

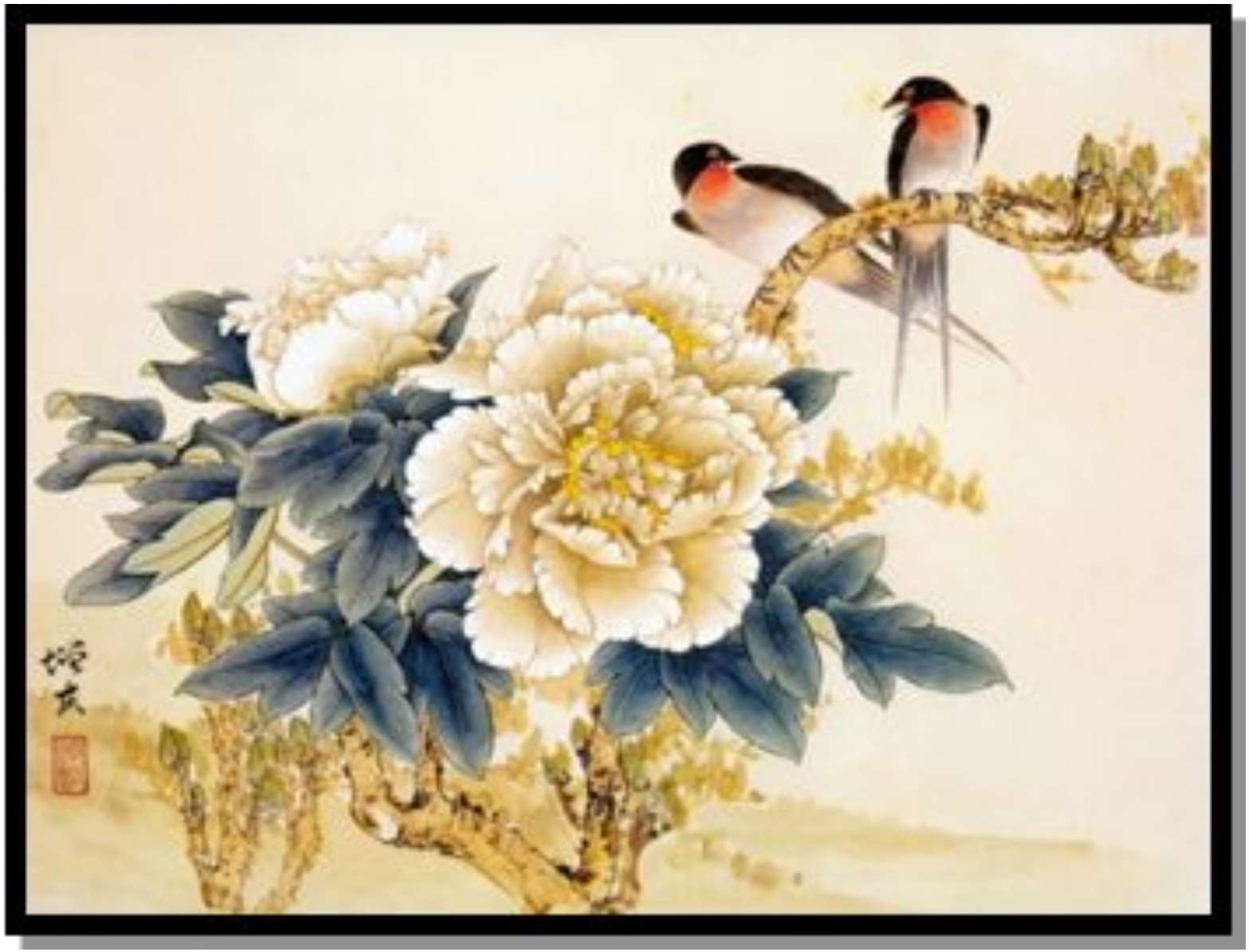

Назовите жанры китайской живописи.

- б

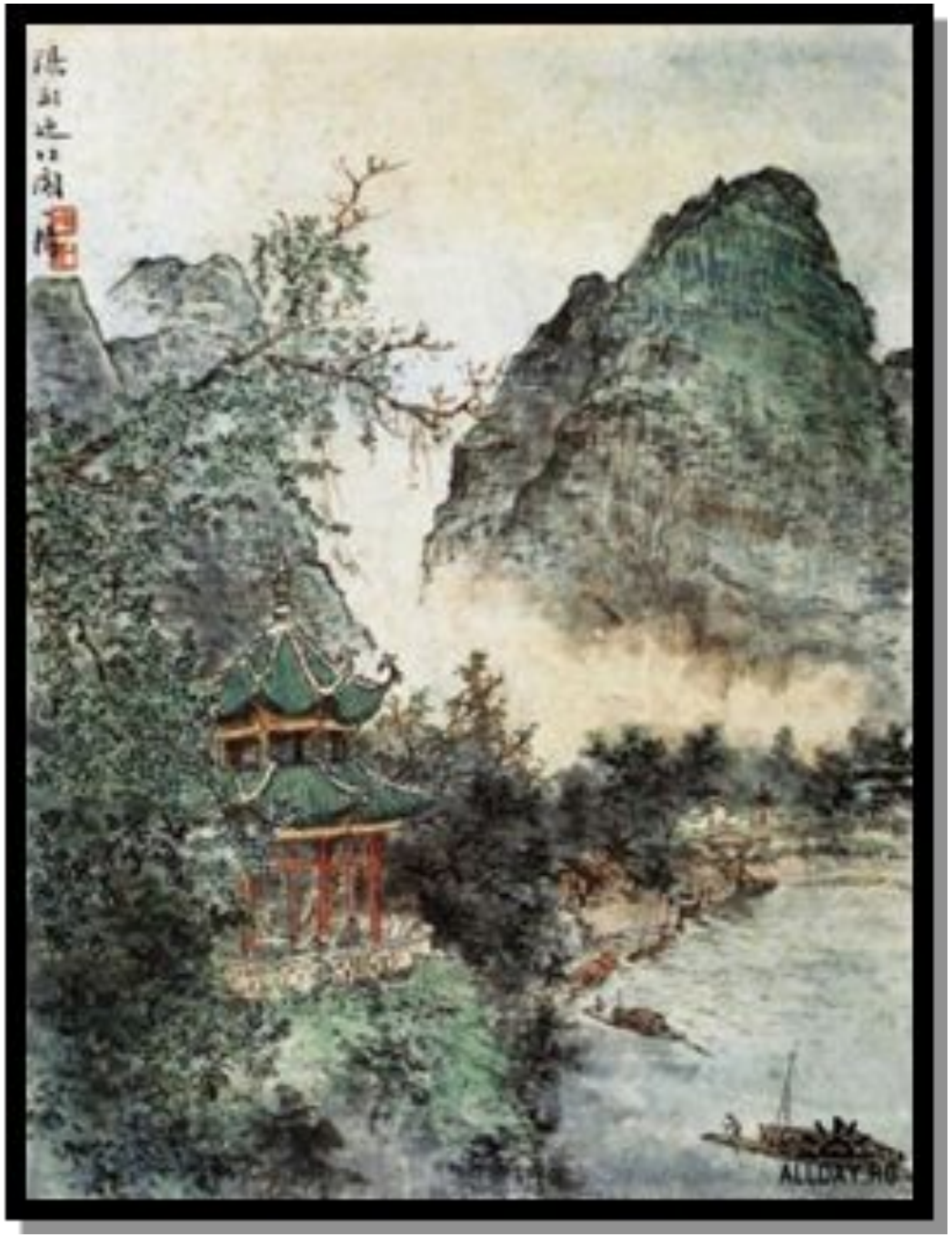

Назовите жанры китайской живописи.

- **В**

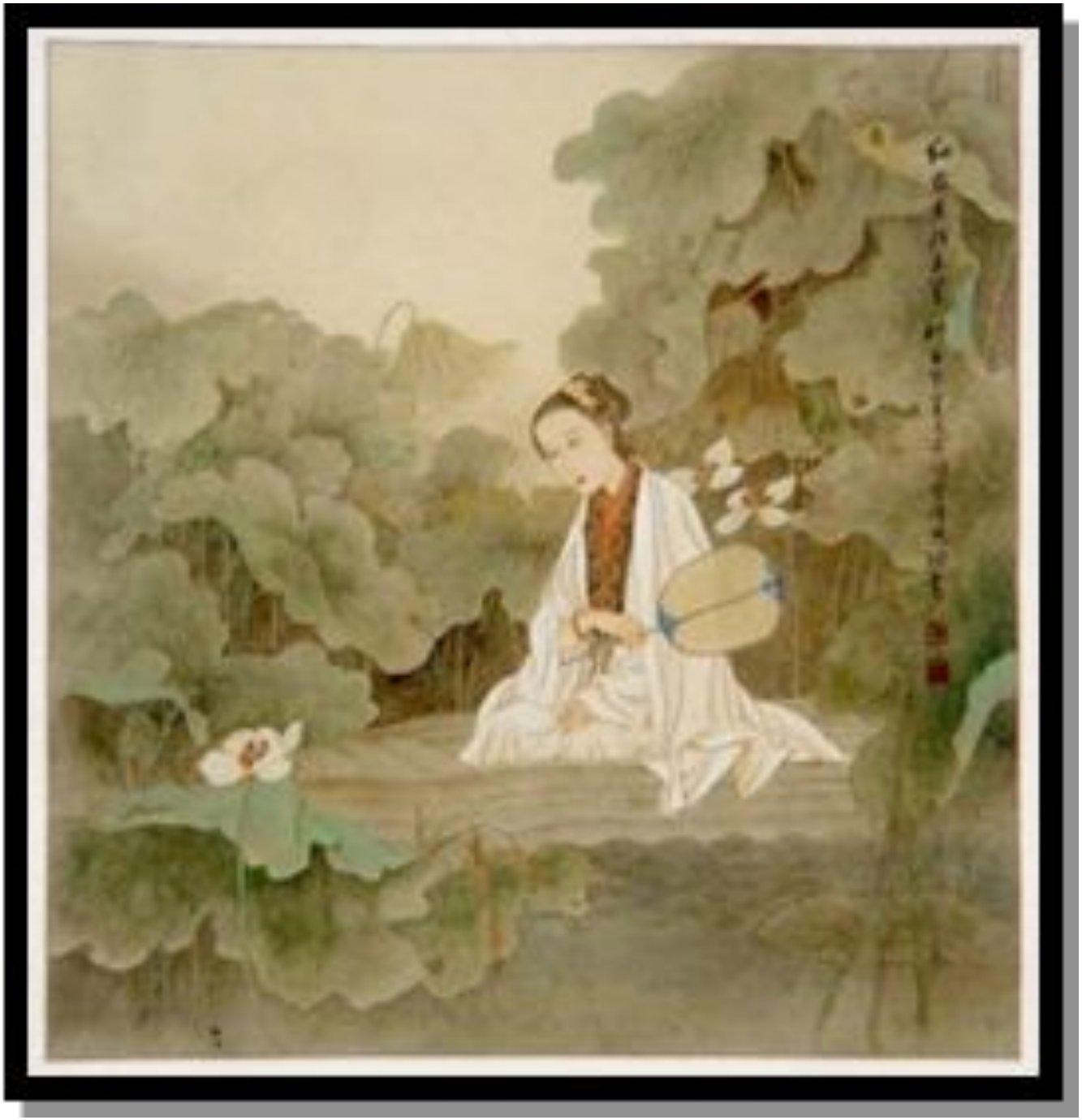

Задание VII.
Соотнесите архитектурное сооружение

- За каждое правильно выстроенное соотнесение 2 балла. Всего 10 баллов.
- 2 поощрительных балла за абсолютно правильный ответ.

- Вариант ответа: 1. вА

1.

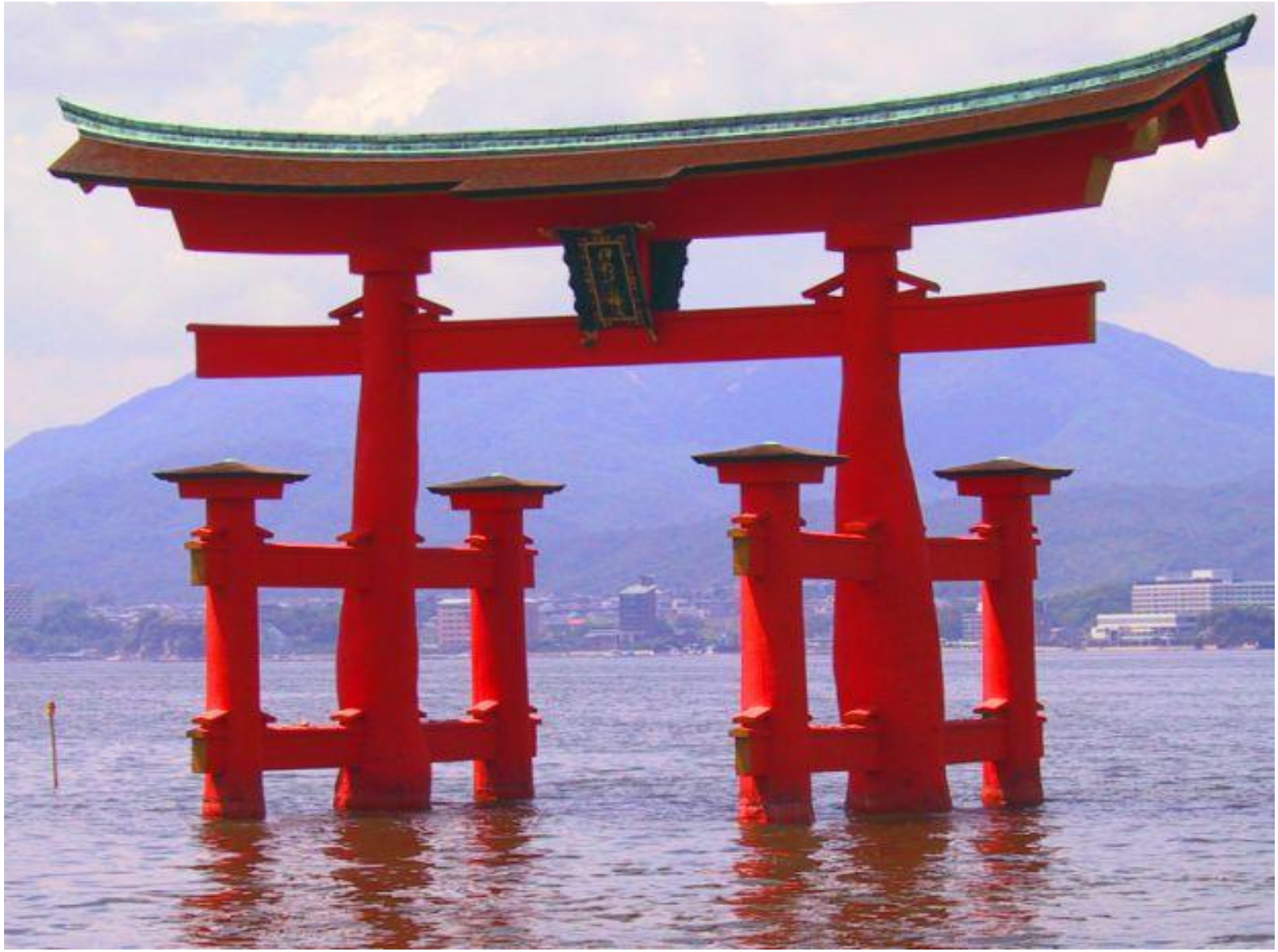

2.

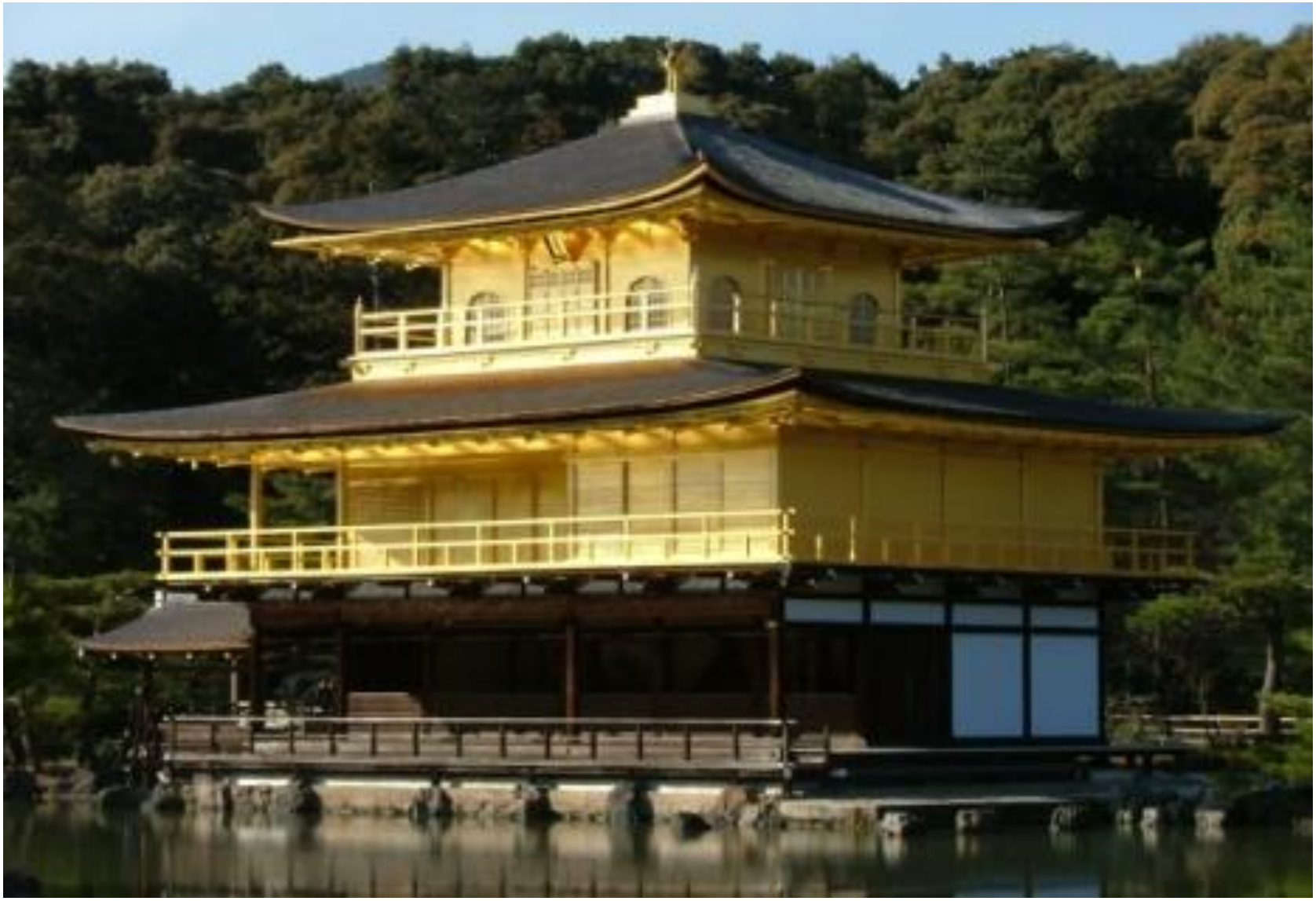

3.

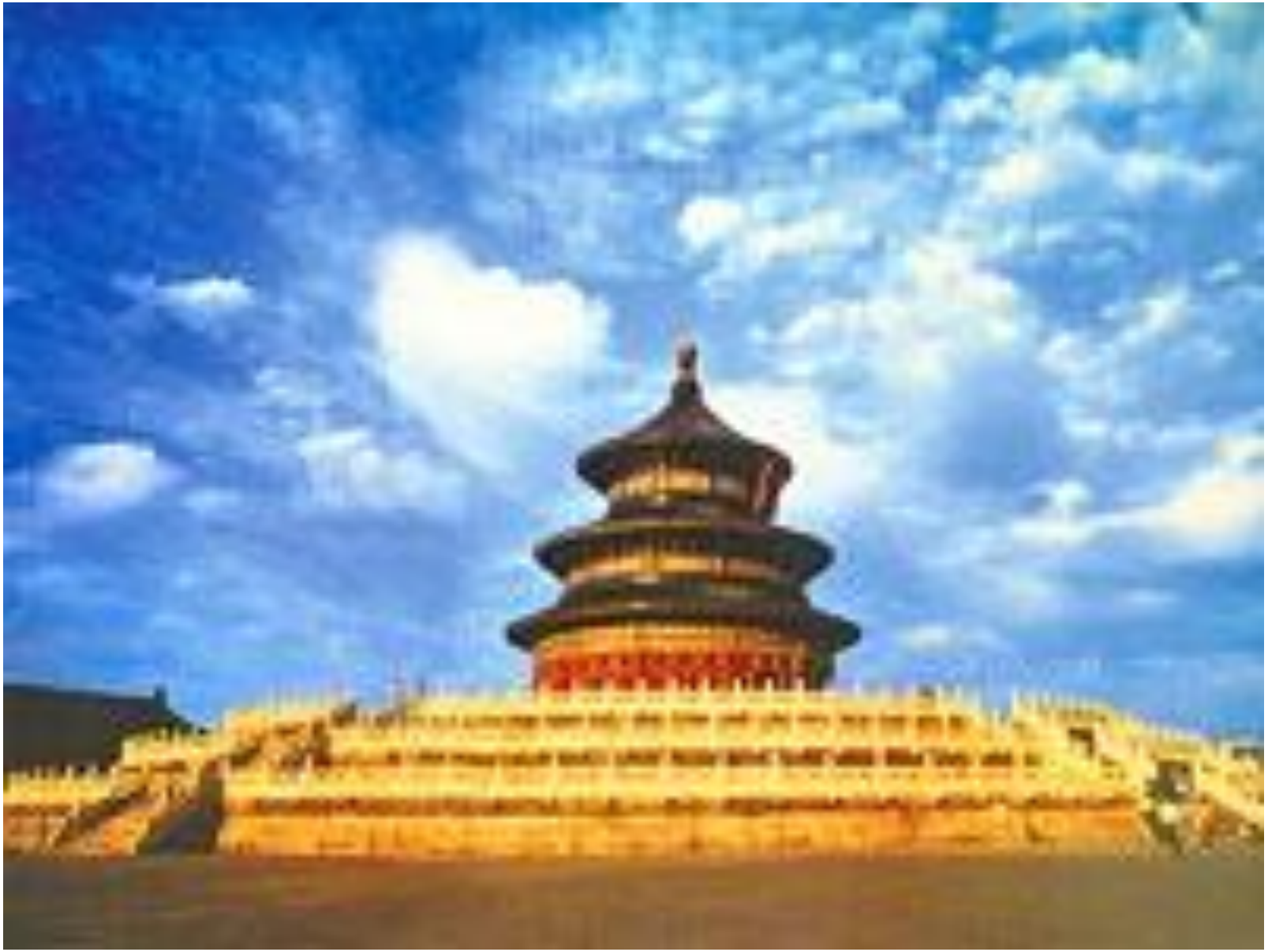

4.

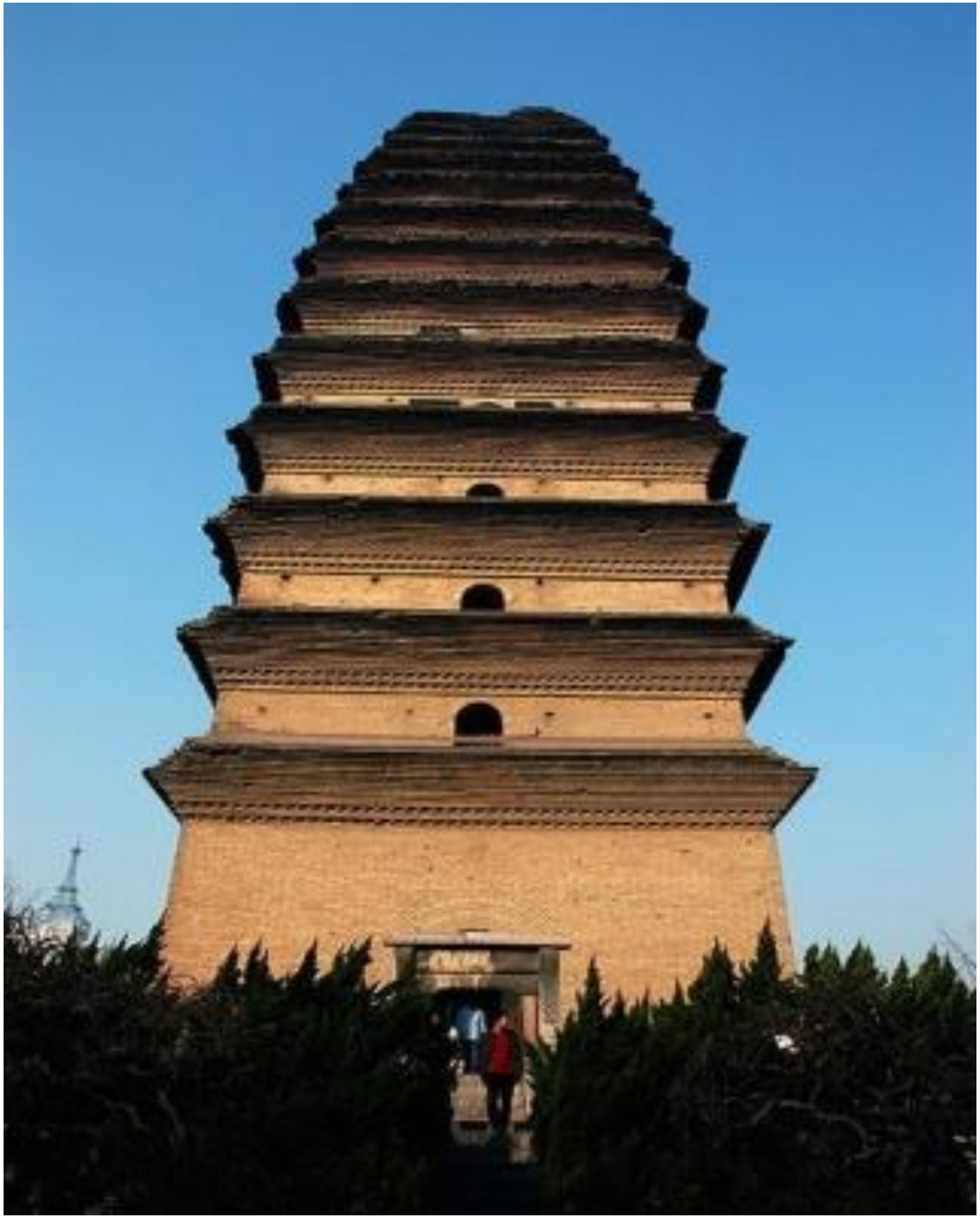

5.

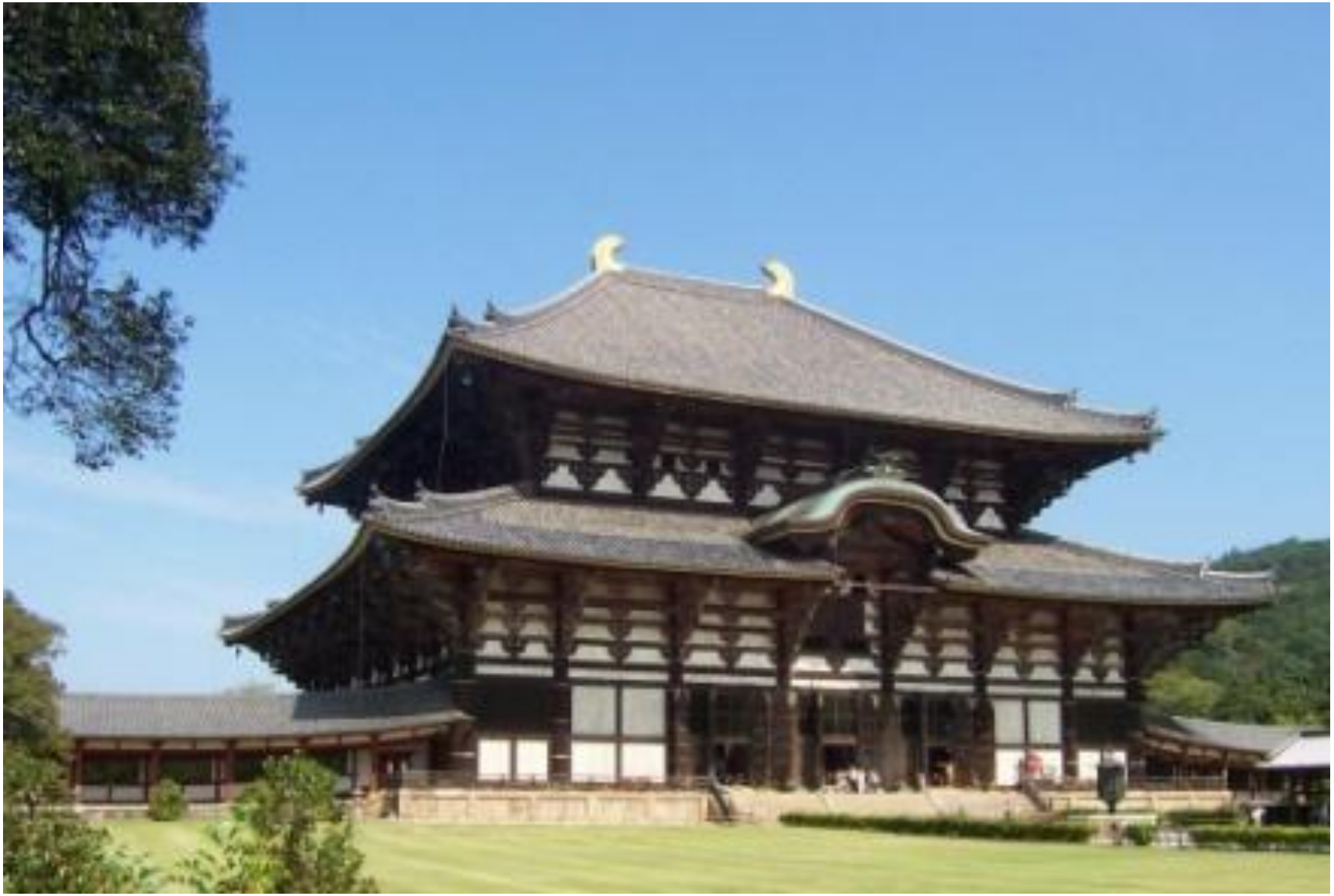

Задание VIII

- **Назовите изображенные на картинках предметы, виды искусства**

- *За каждый правильный ответ 1 балл. Всего 12 баллов*

Назовите изображенные на картинках предметы, виды искусства

- 1

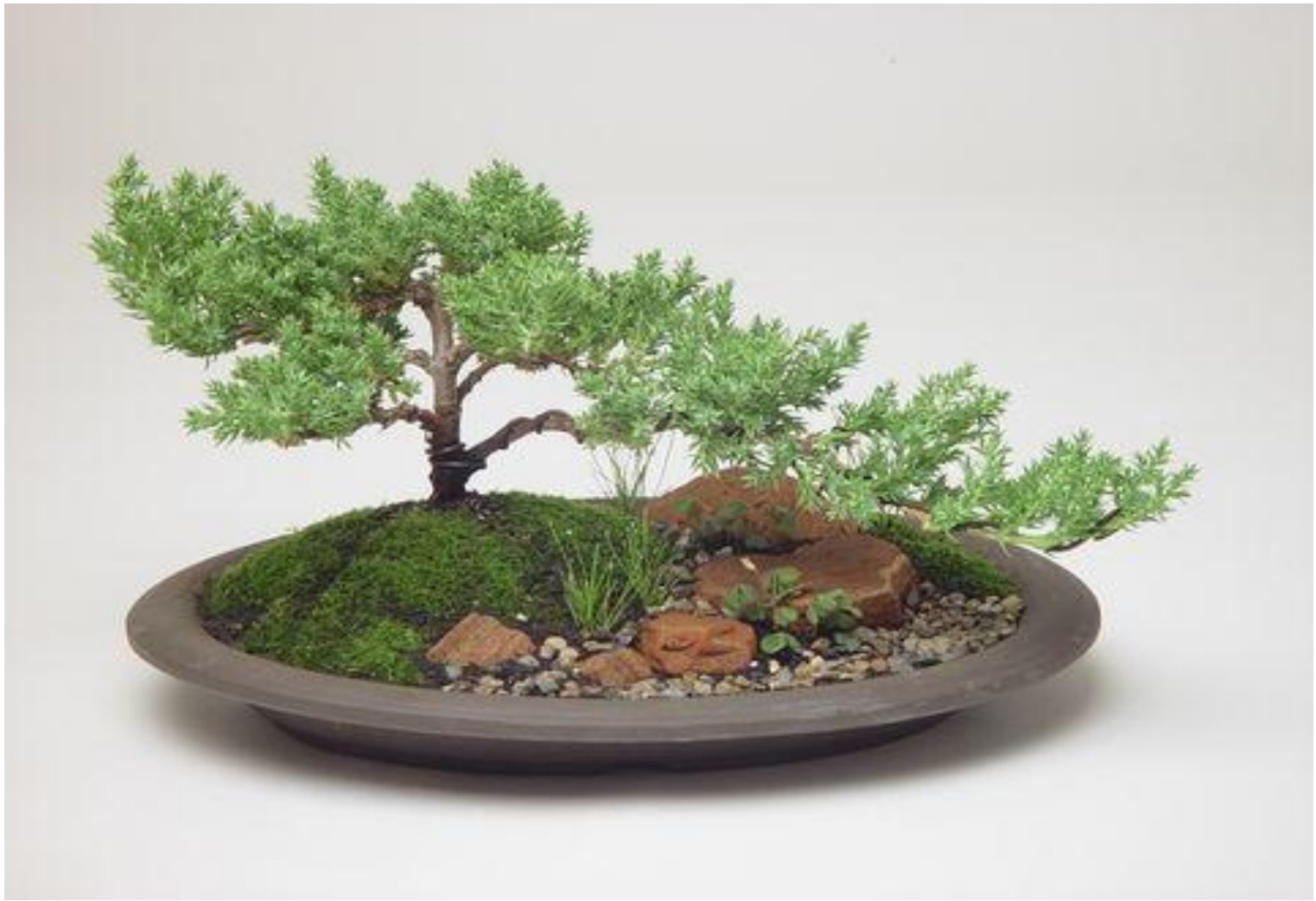

Назовите изображенные на картинках предметы, виды искусства

- 2

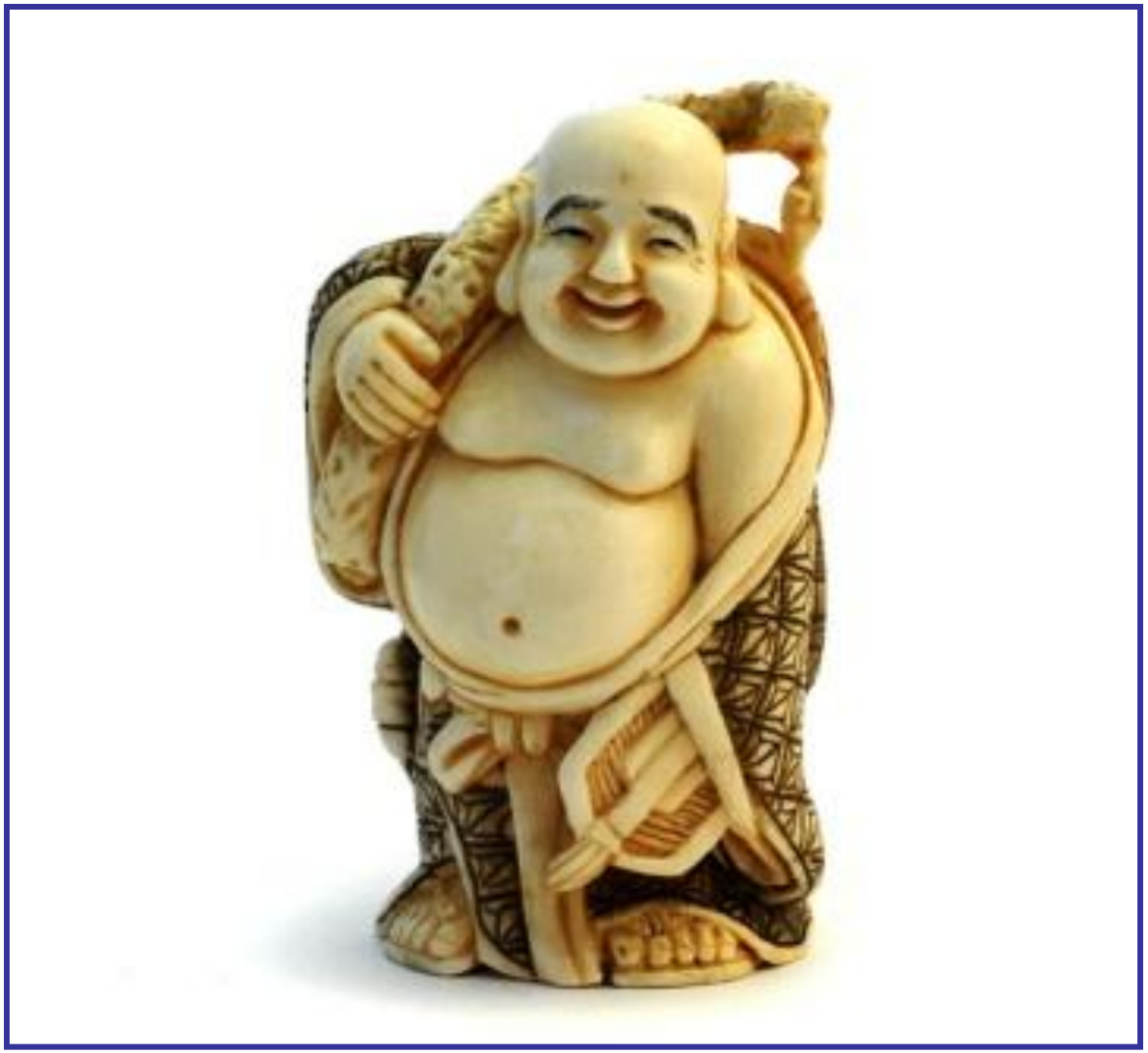

Назовите изображенные на картинках предметы, виды искусства

- 3

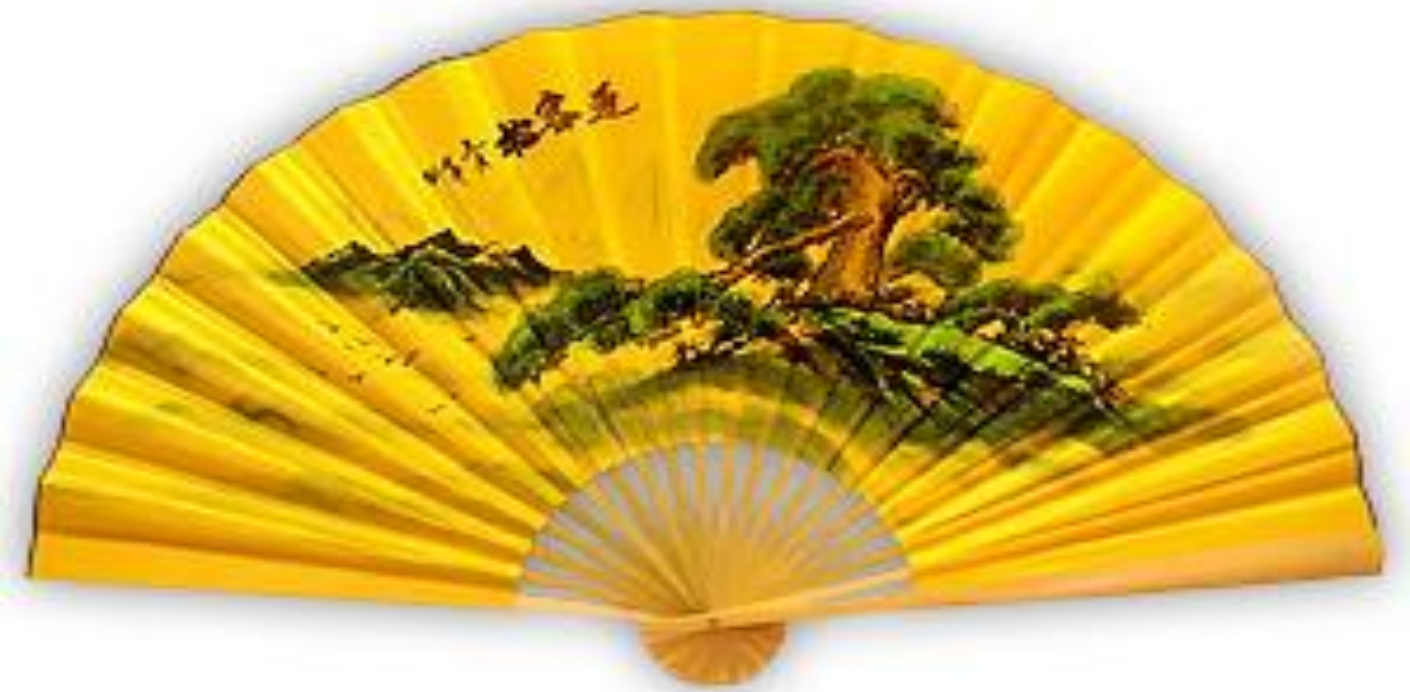

Назовите изображенные на картинках предметы, виды искусства

- 4

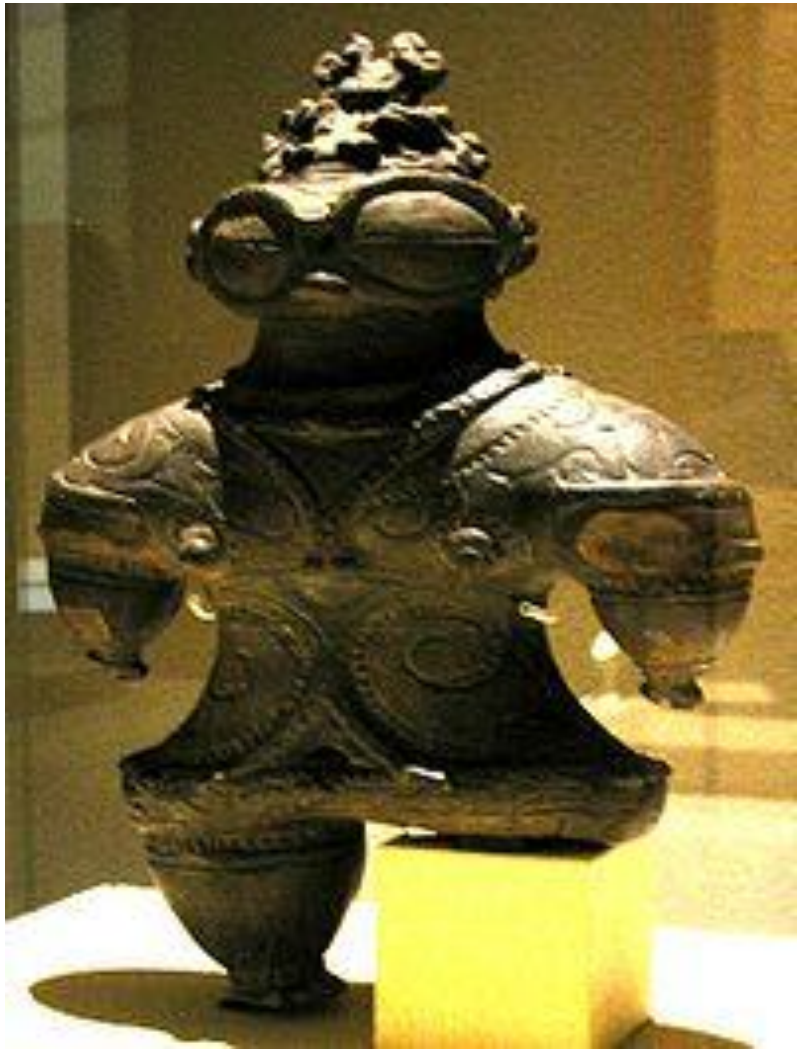

Назовите изображенные на картинках предметы, виды искусства

- 5

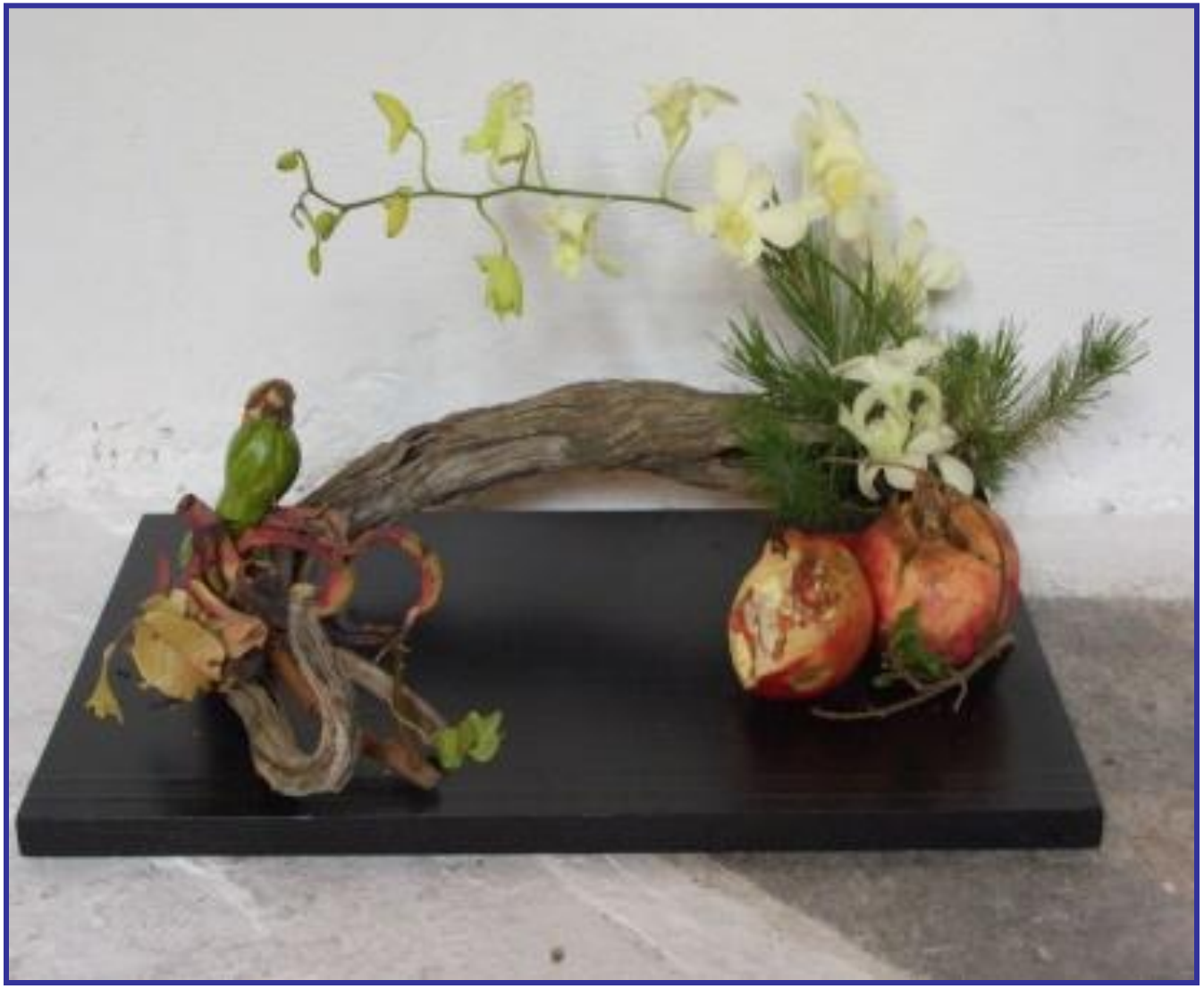

Назовите изображенные на картинках предметы, виды искусства

- 6

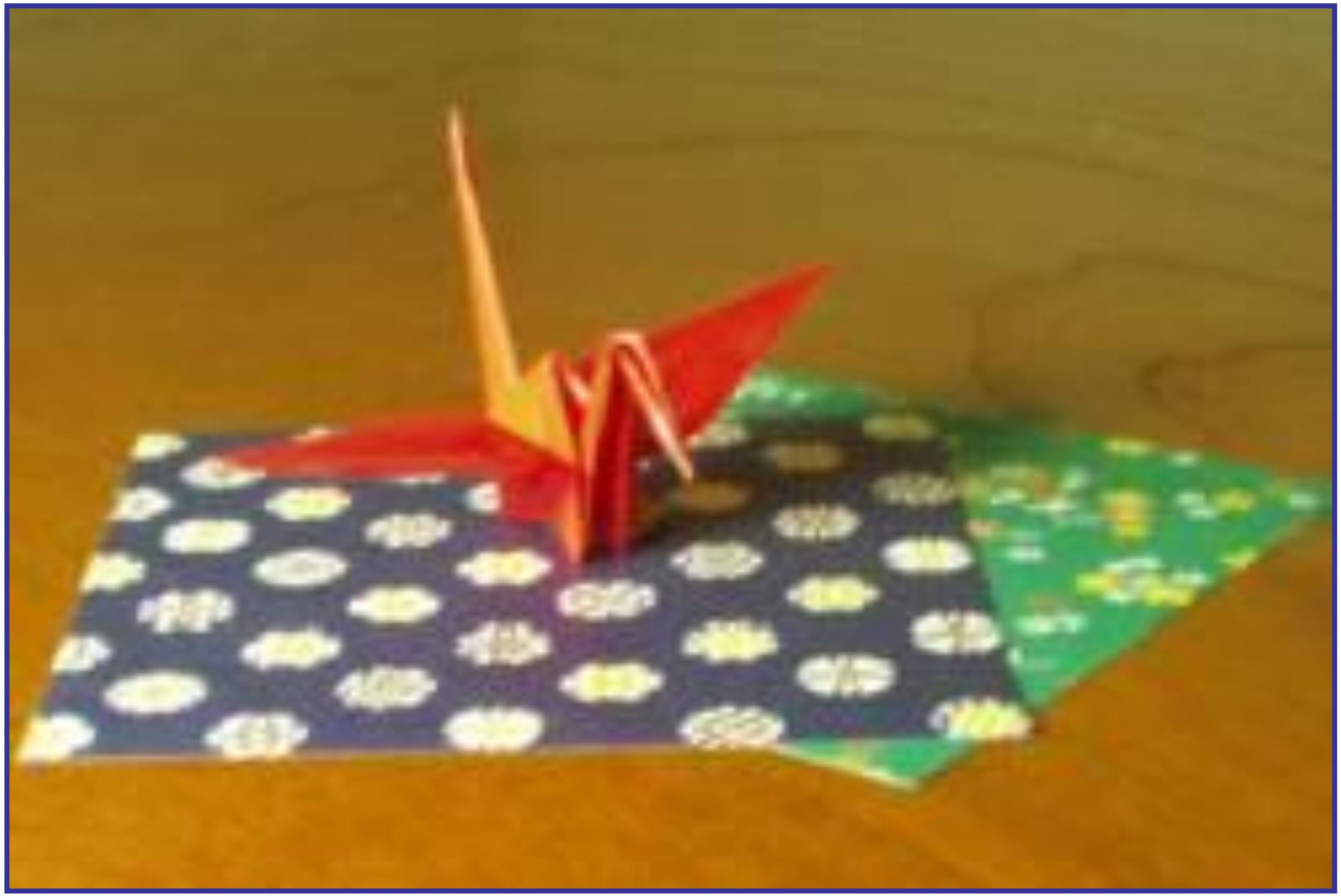

Назовите изображенные на картинках предметы, виды искусства

- 7

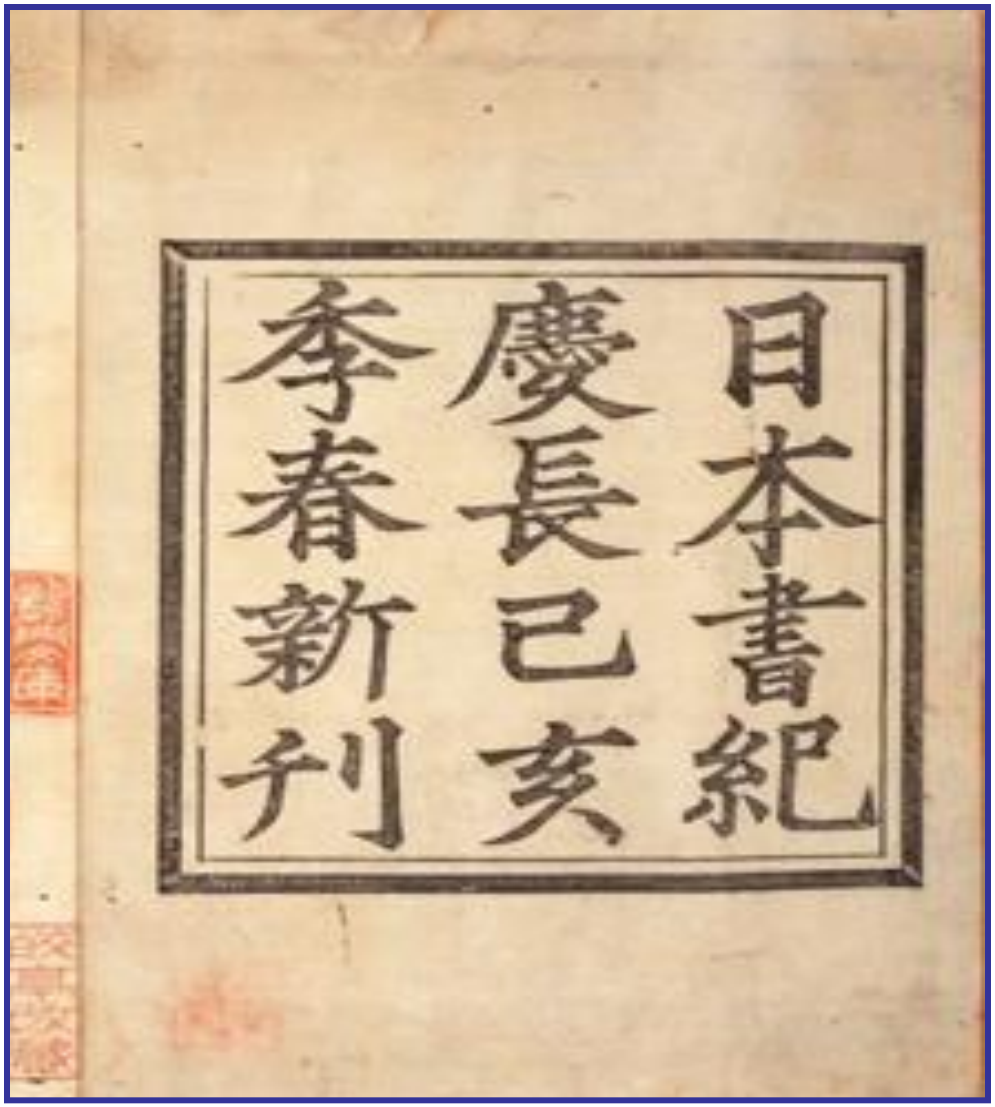

Назовите изображенные на картинках предметы, виды искусства

- 8

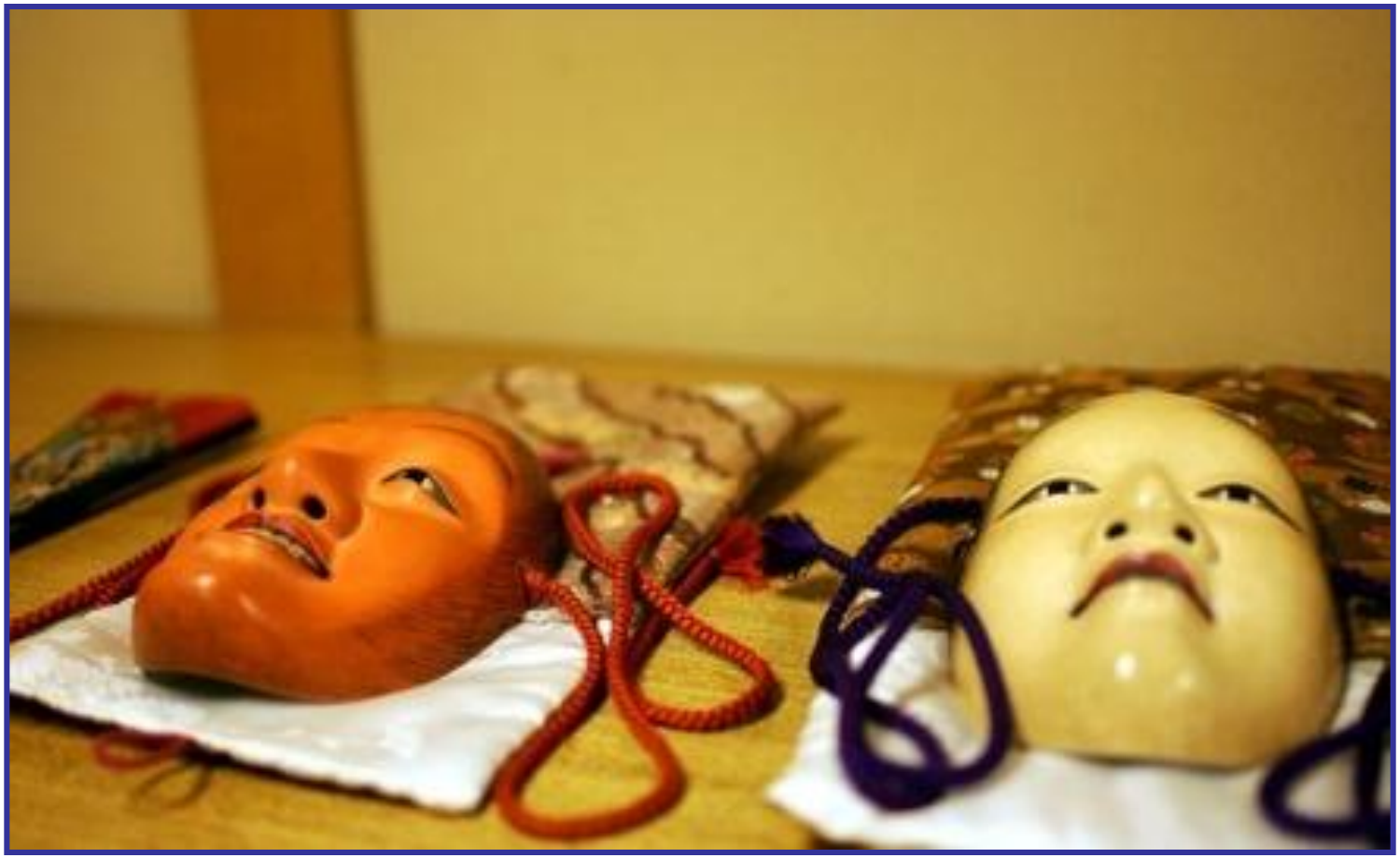

Назовите изображенные на картинках предметы, виды искусства

- 9

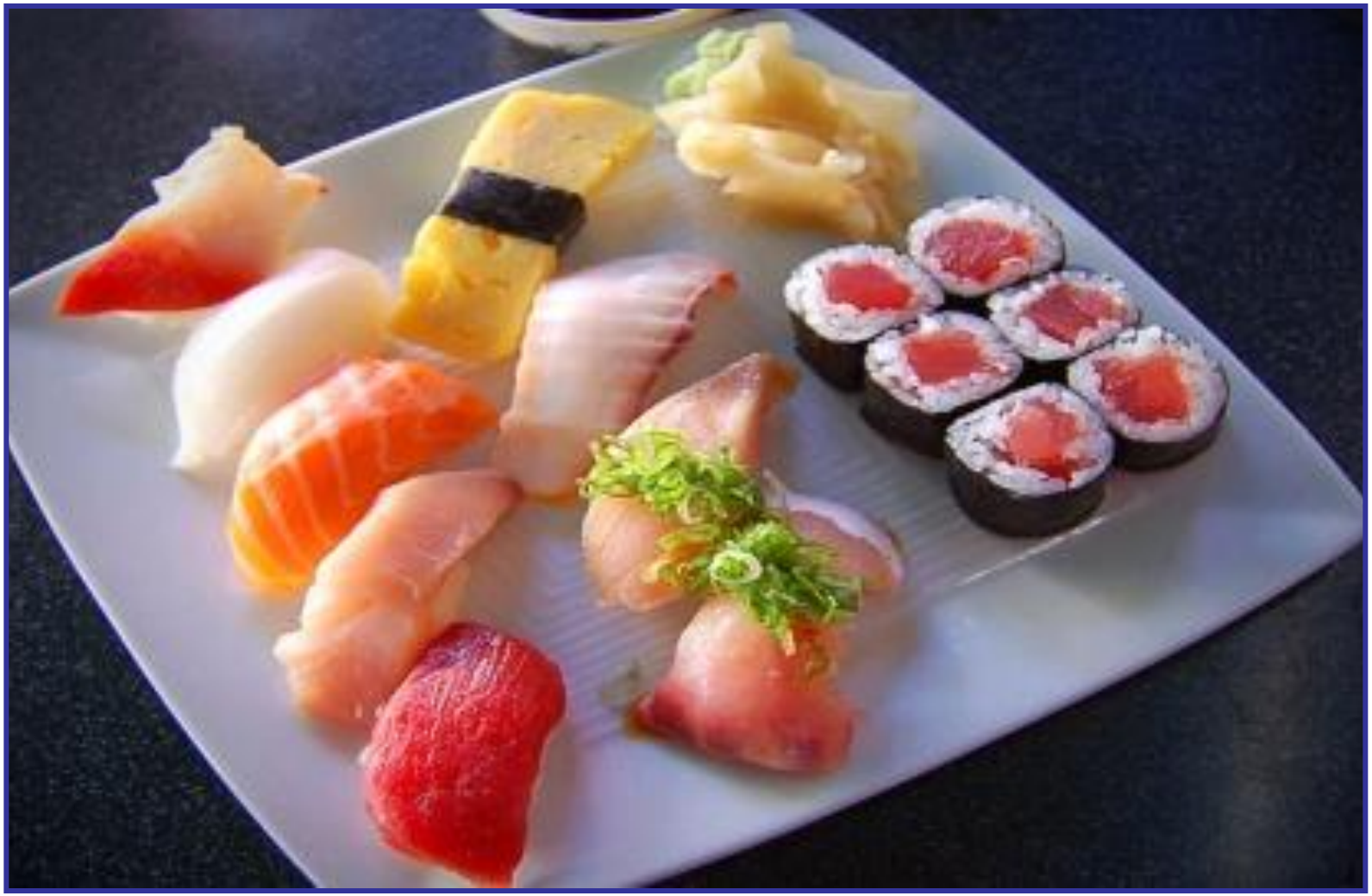

Назовите изображенные на картинках предметы, виды искусства

- 10

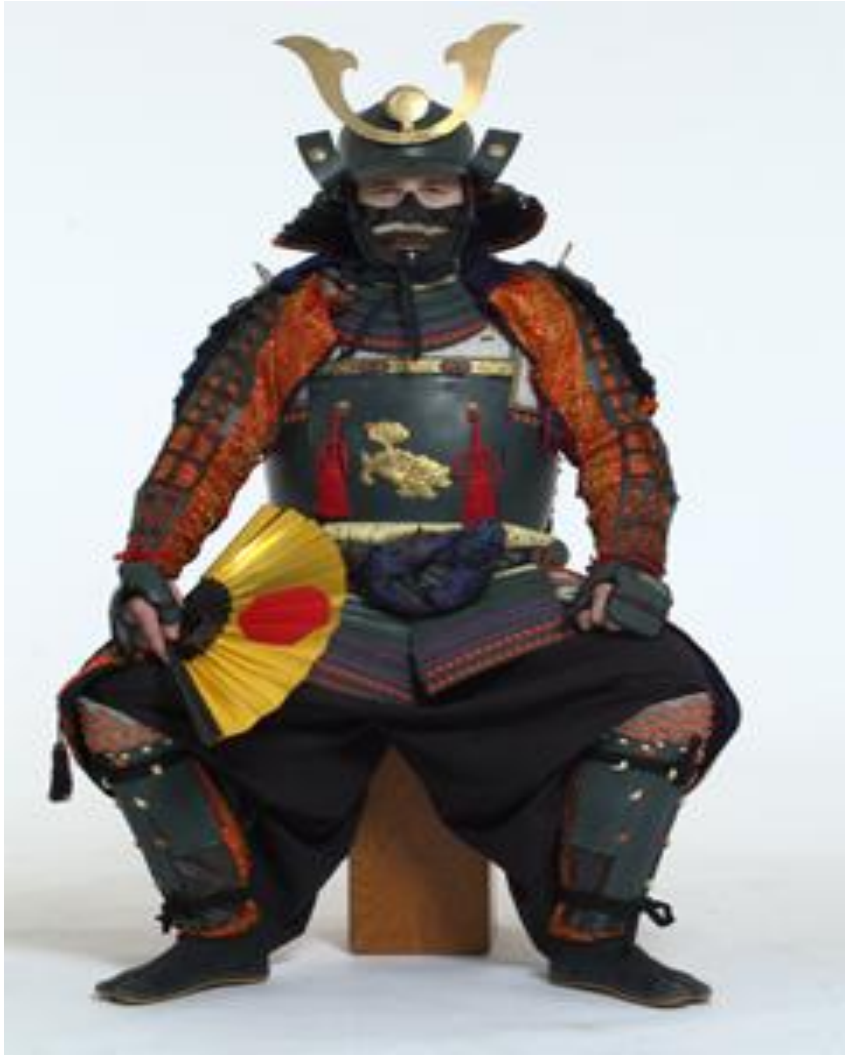

Назовите изображенные на картинках предметы, виды искусства

- 11

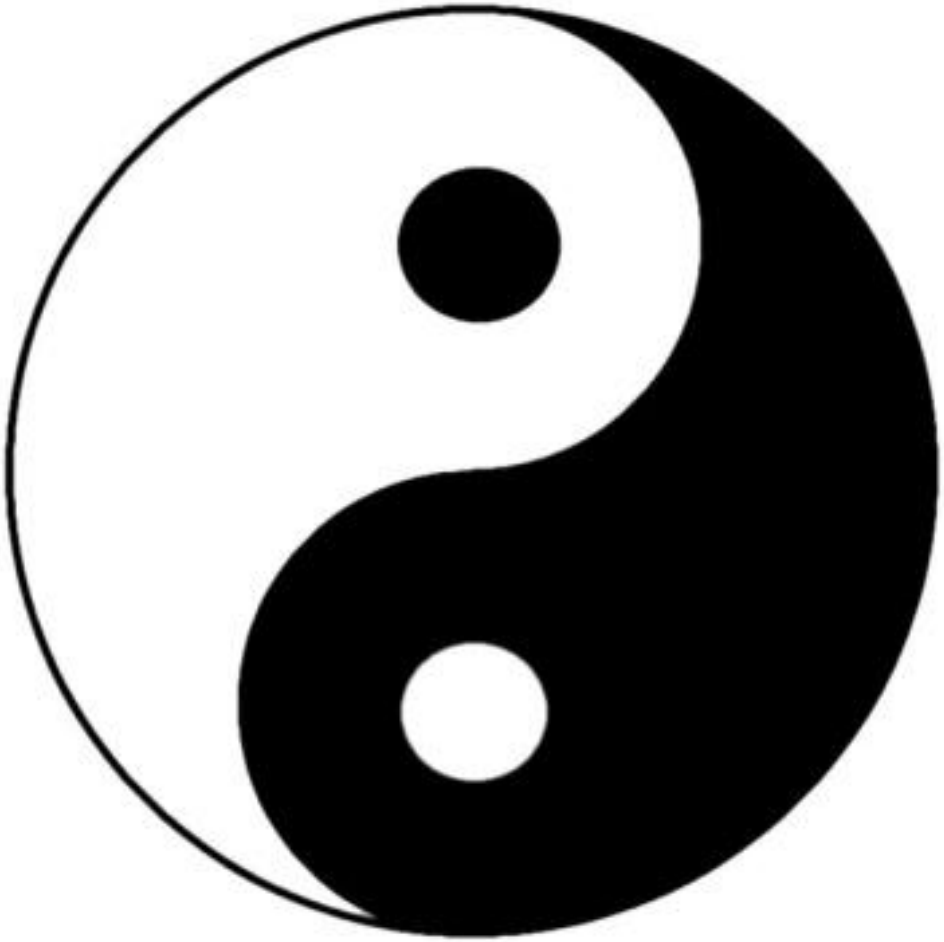

Назовите изображенные на картинках предметы, виды искусства

- 12

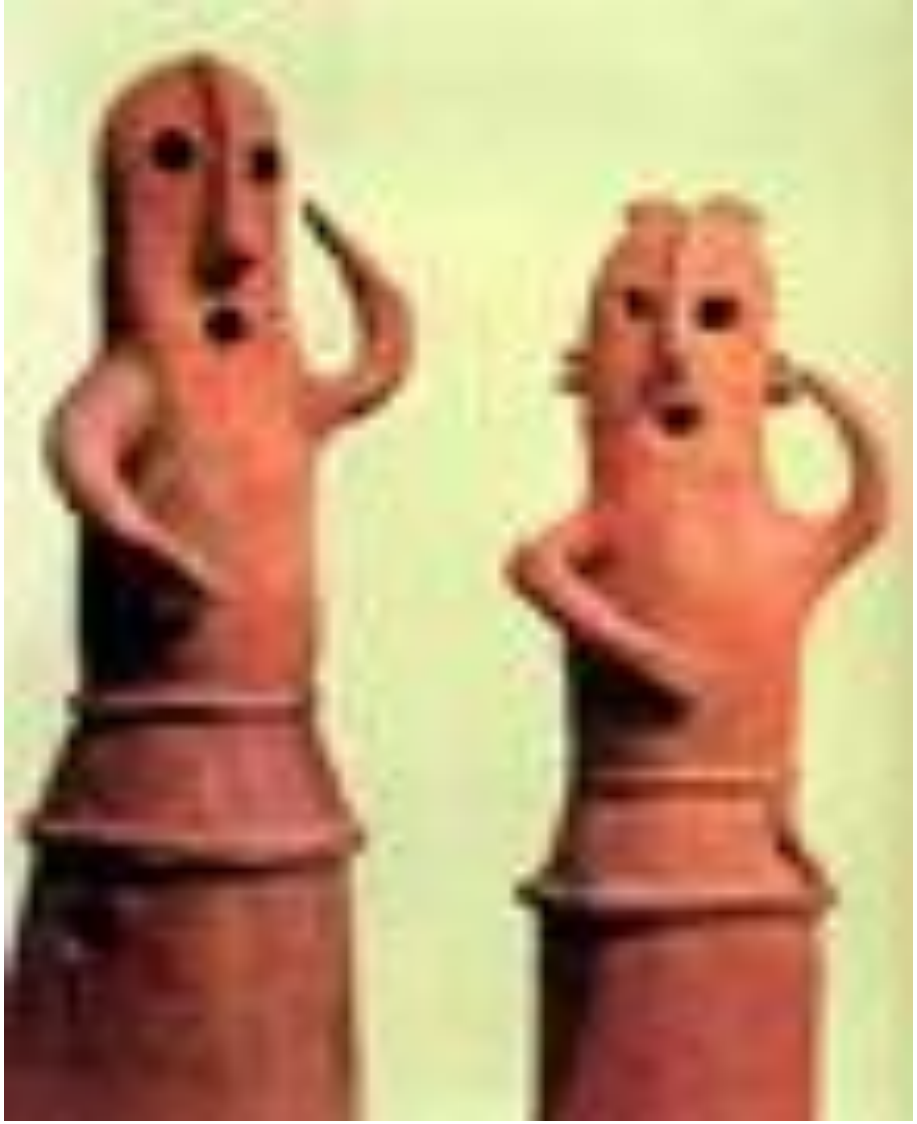

Задание IX.
Соотнесите изображение с названием и страной, где находится.

- За каждое правильное соотнесение 2 балла. Всего 10 баллов. 2 поощрительных балла за абсолютно правильный ответ

- Вариант ответа: 1.вА

1.

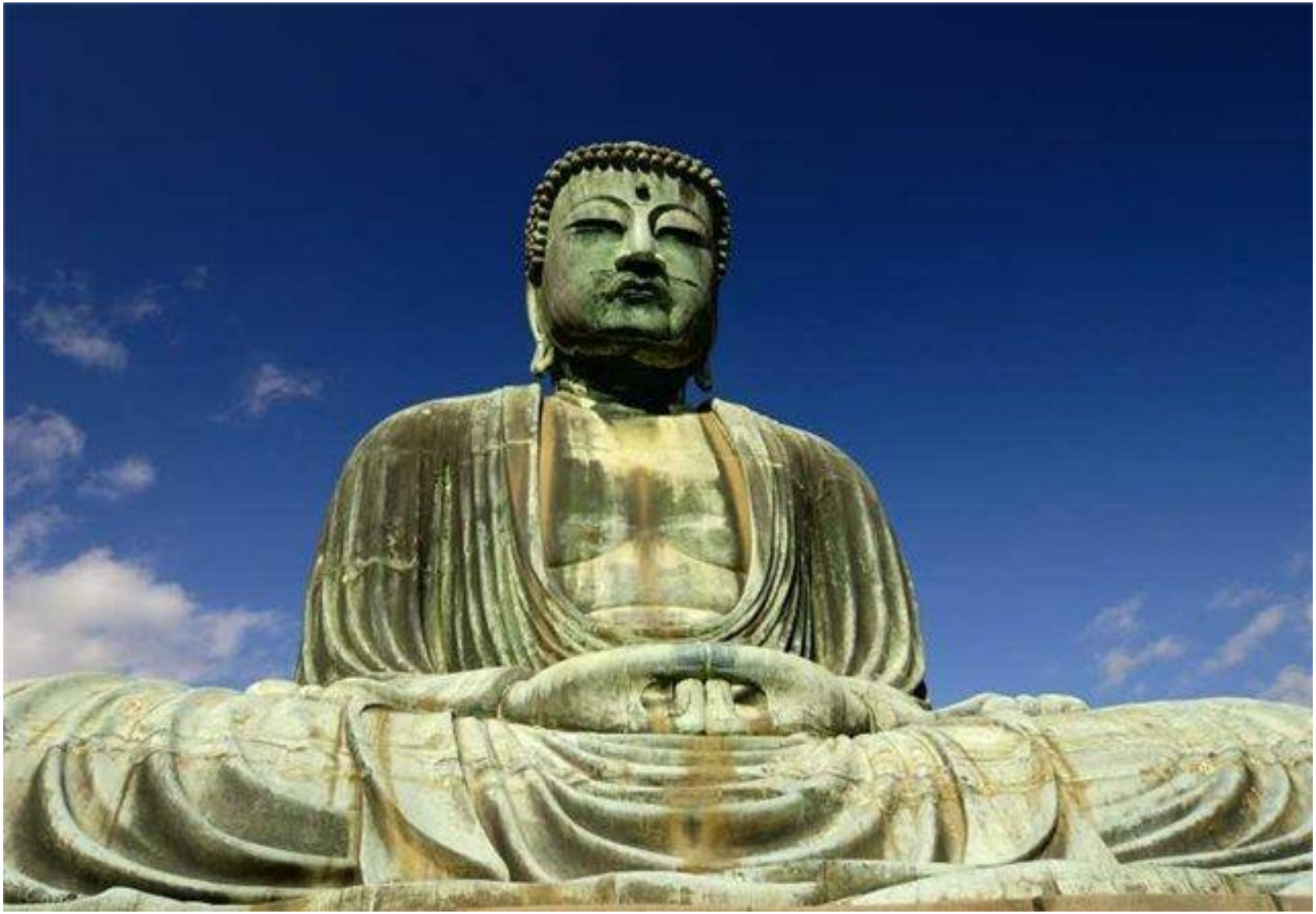

2.

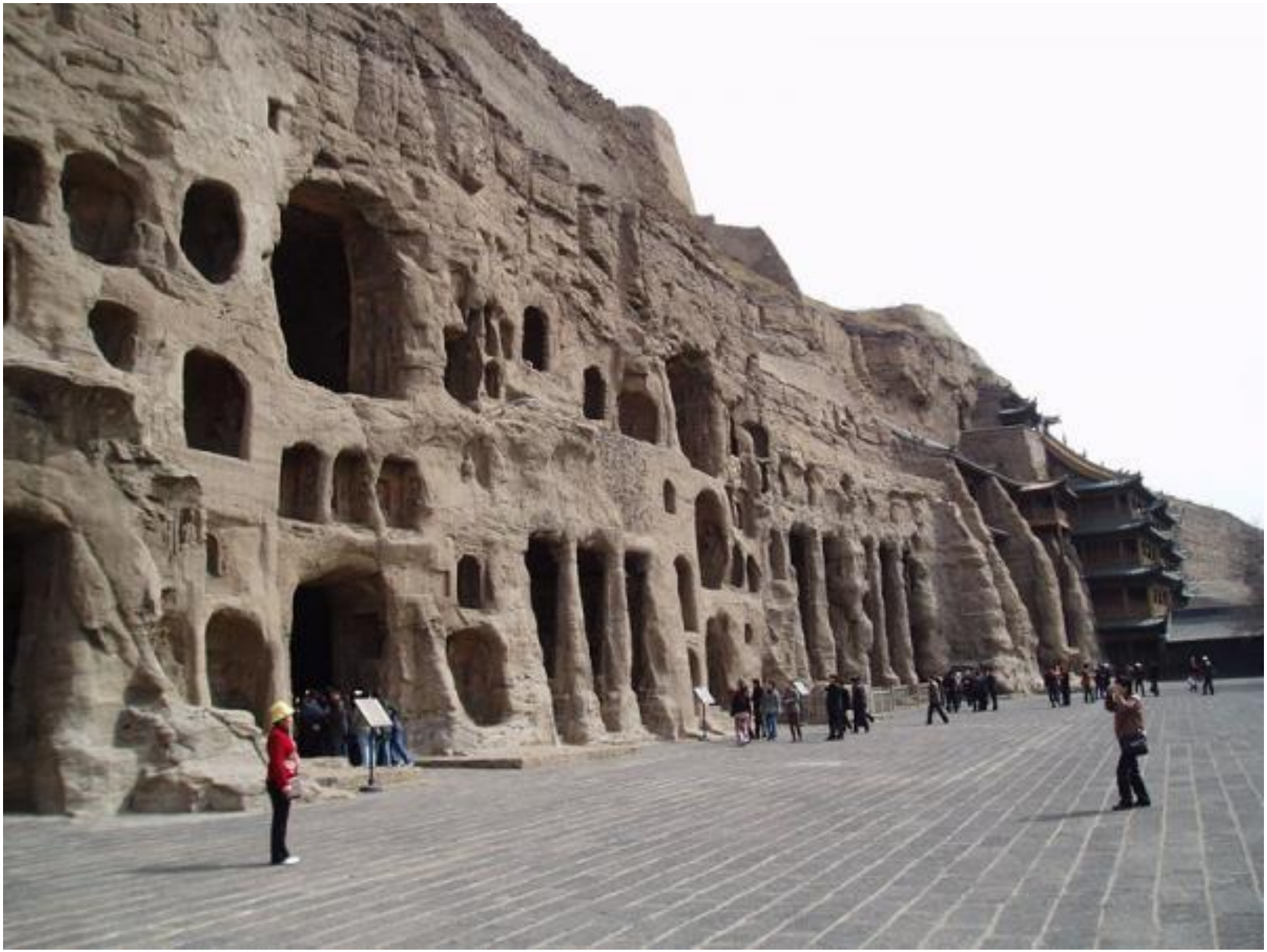

3.

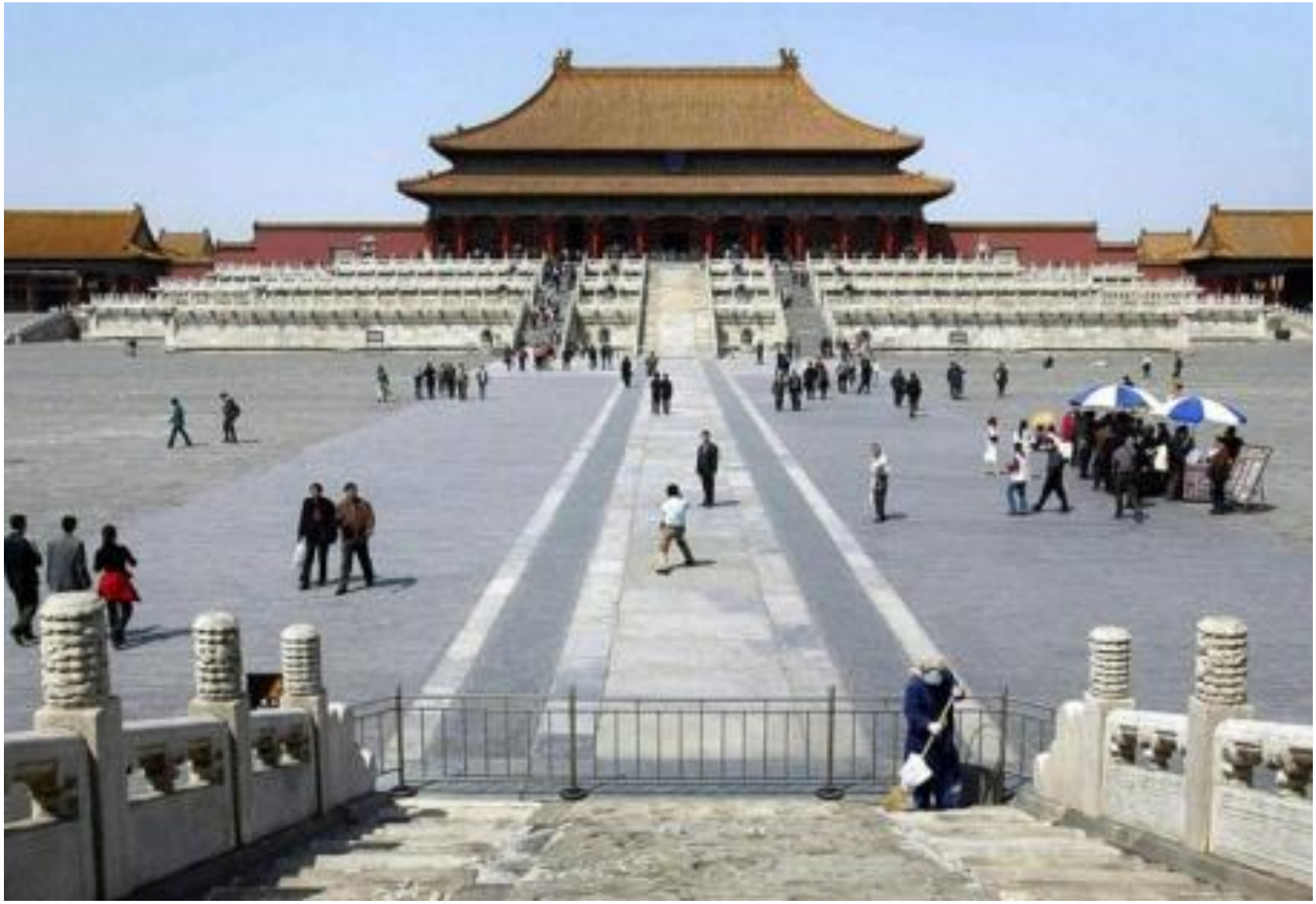

4.

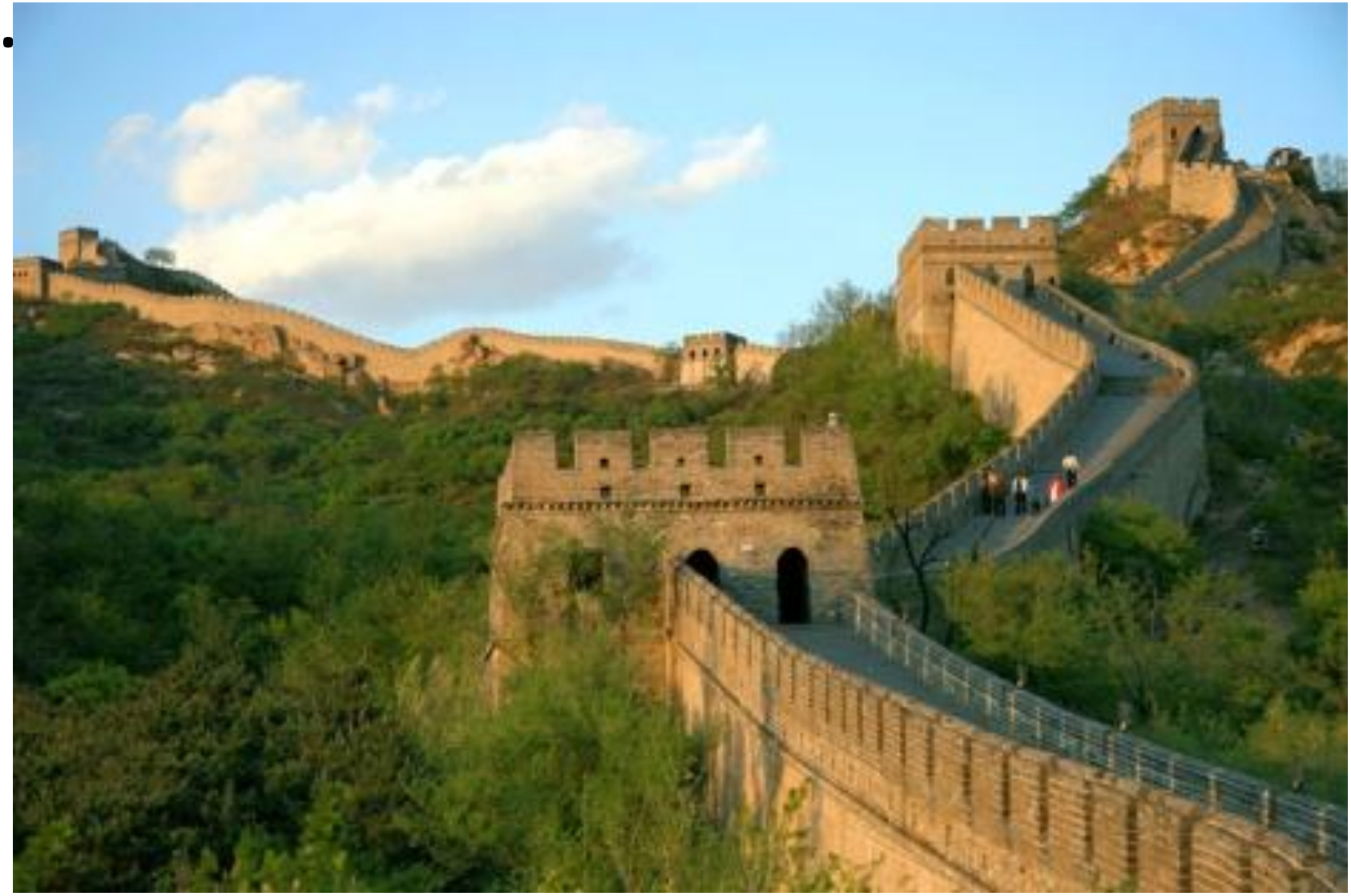

5.

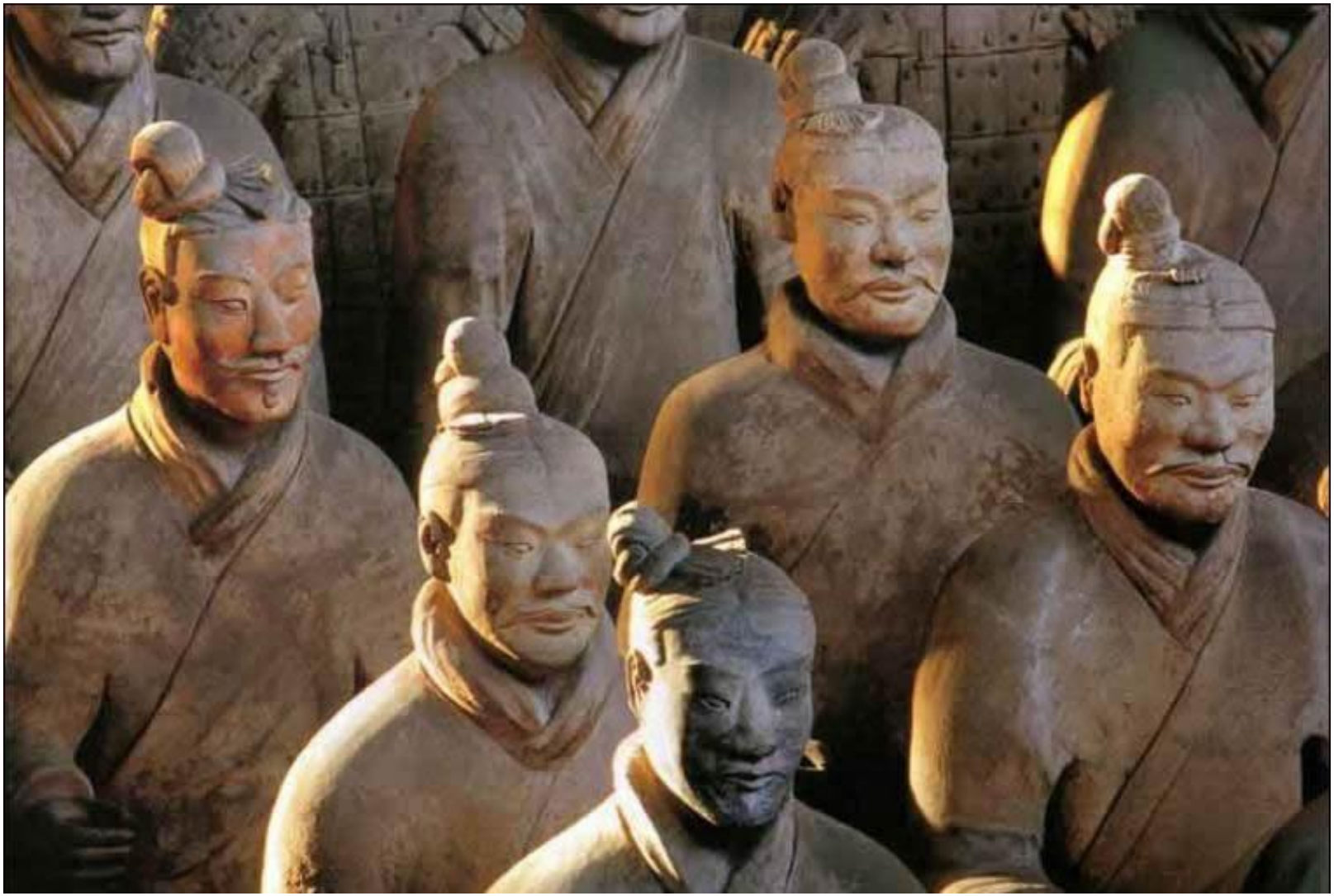