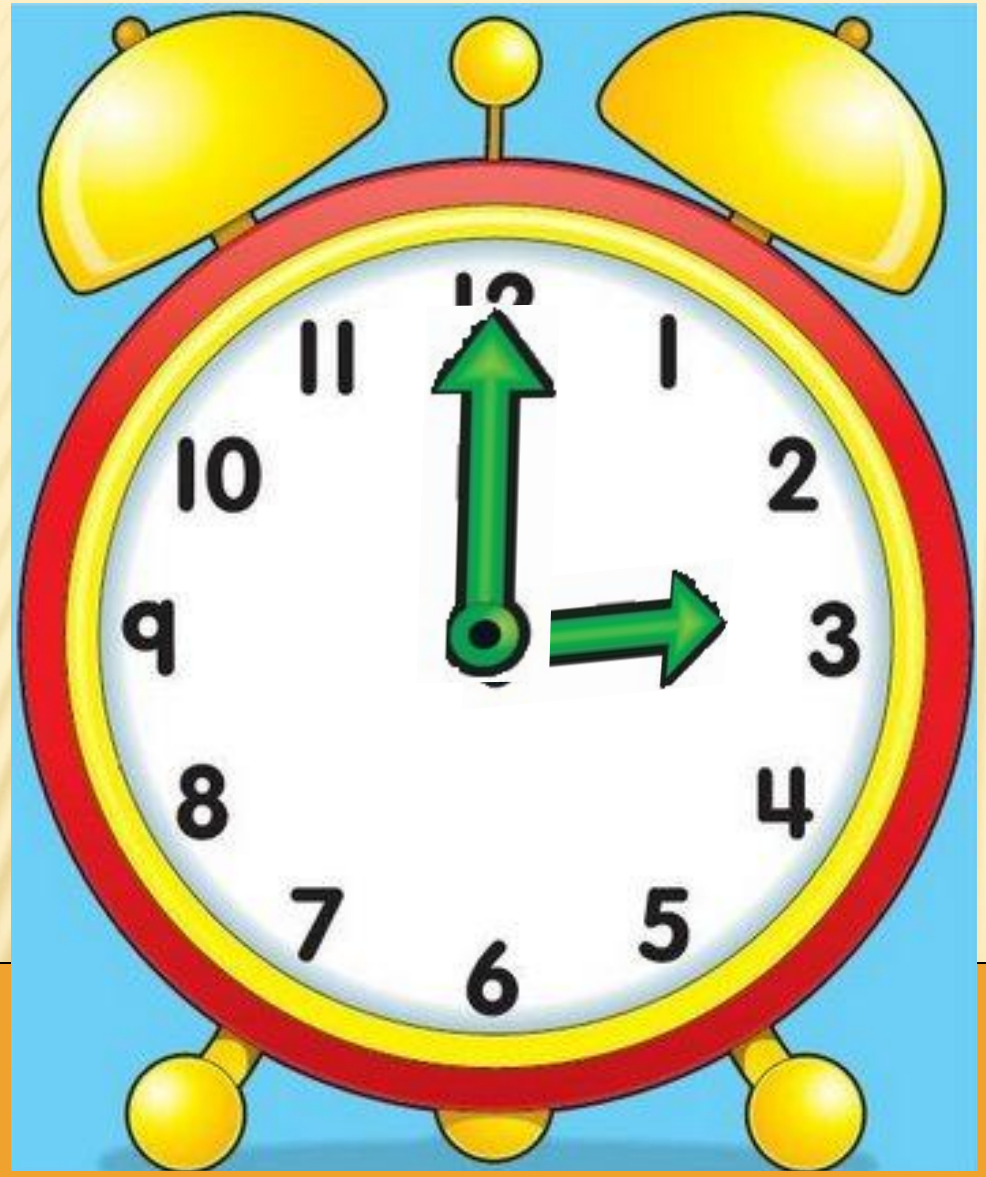

Минутная стрелка от цифры до цифры проходит за 5 минут

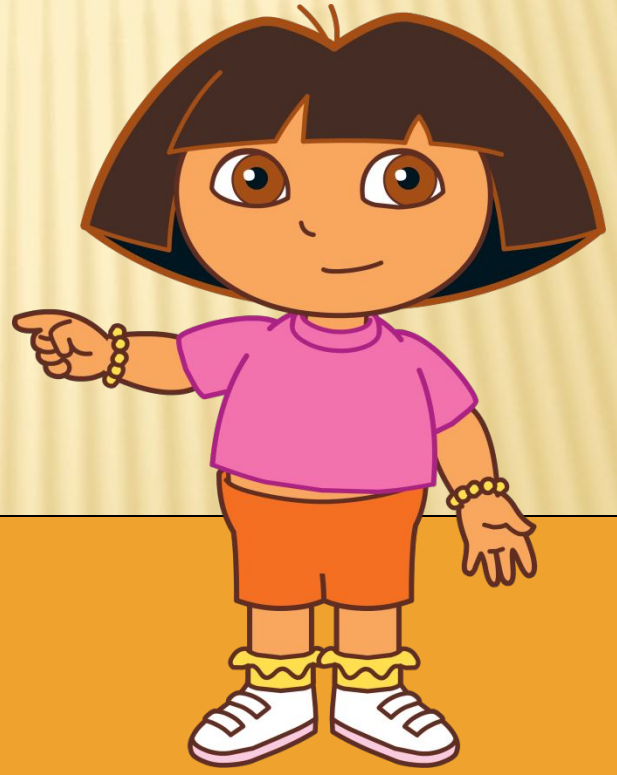

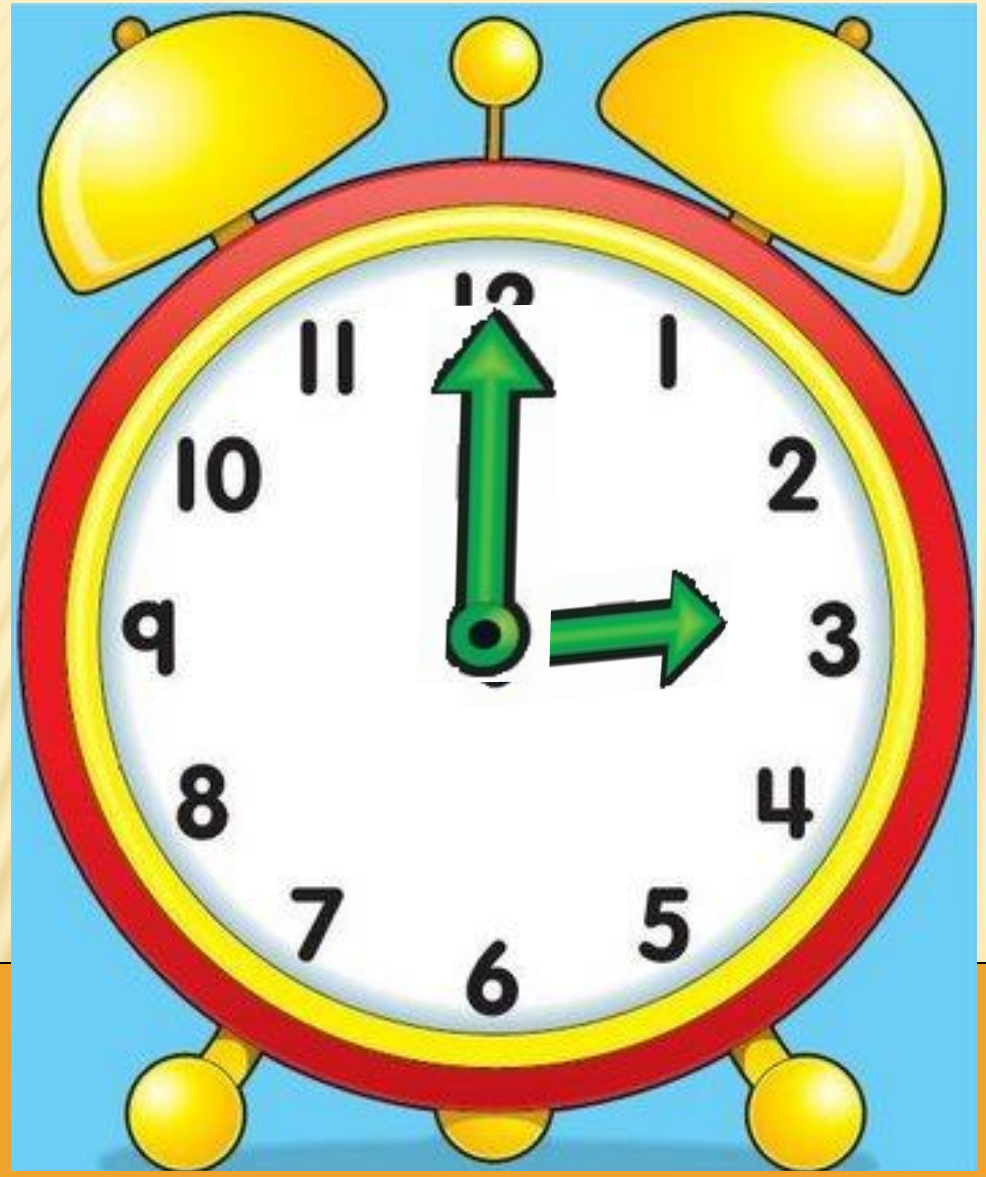

Минутная стрелка делает полный оборот

за 60 минут

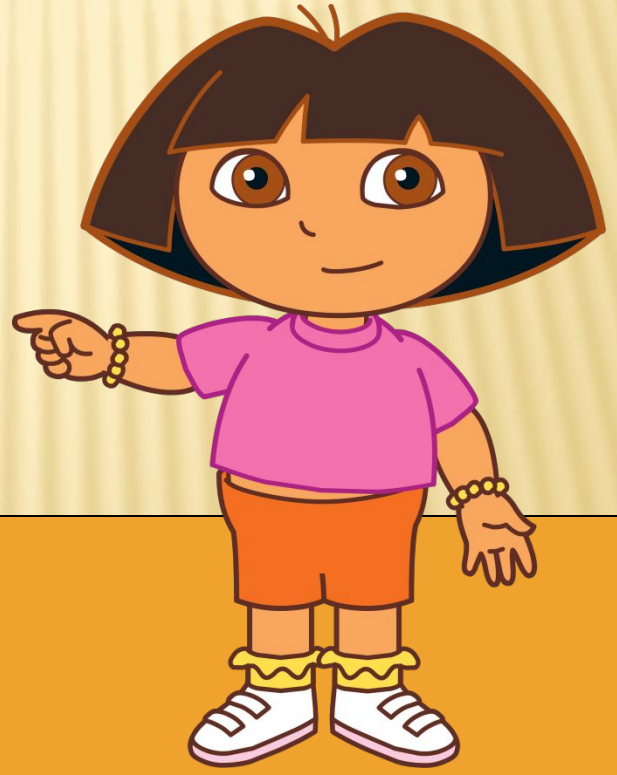

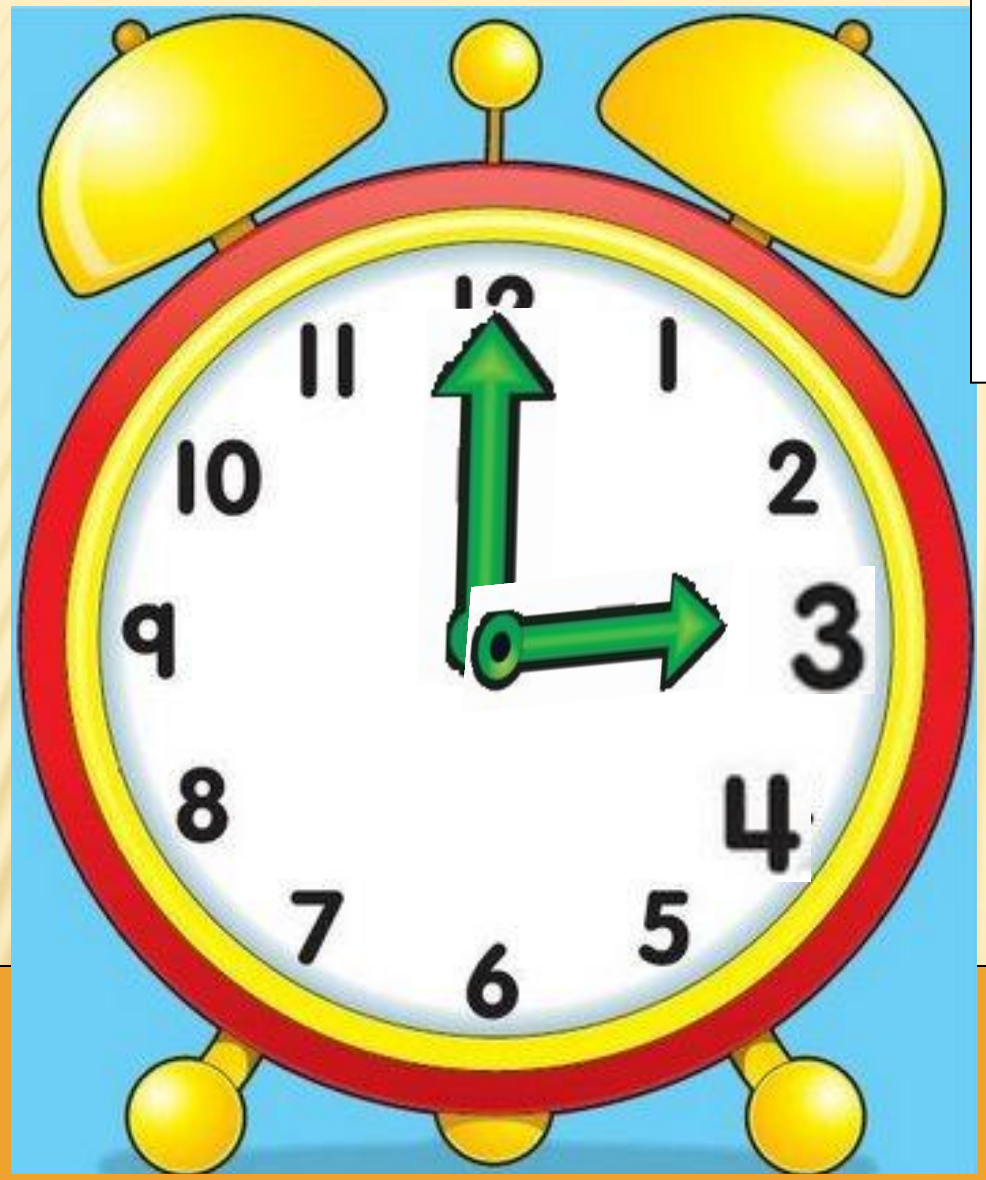

Часовая стрелка за 60 минут проходит расстояние от одной цифры до другой.

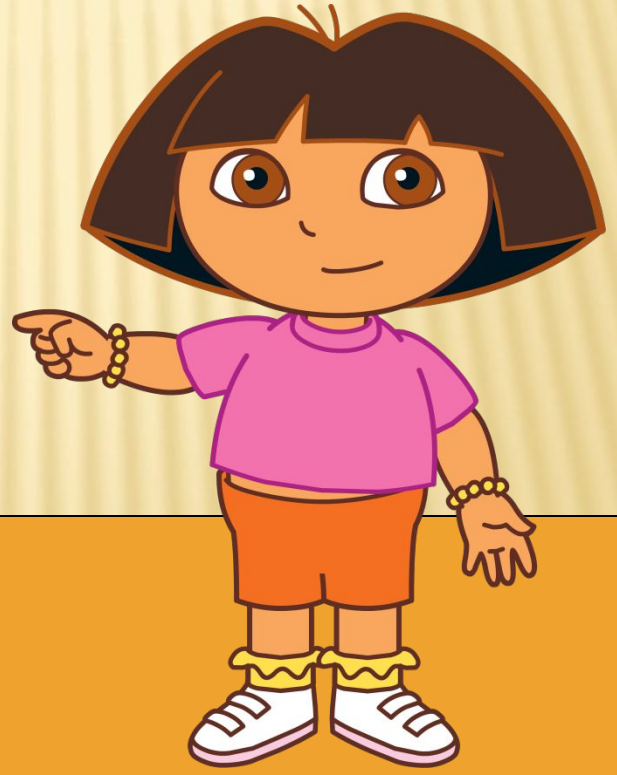

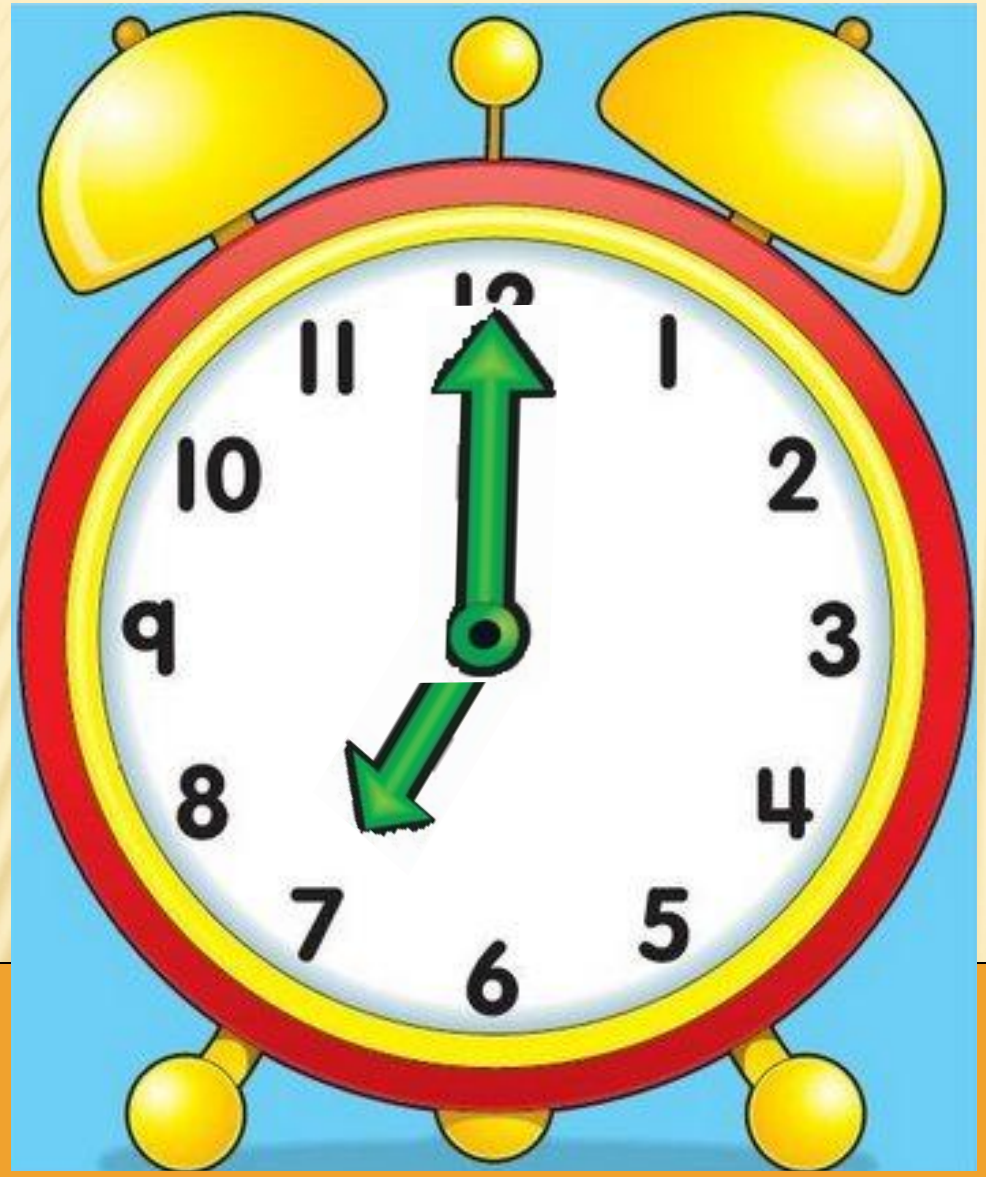

1 час = 60 мин

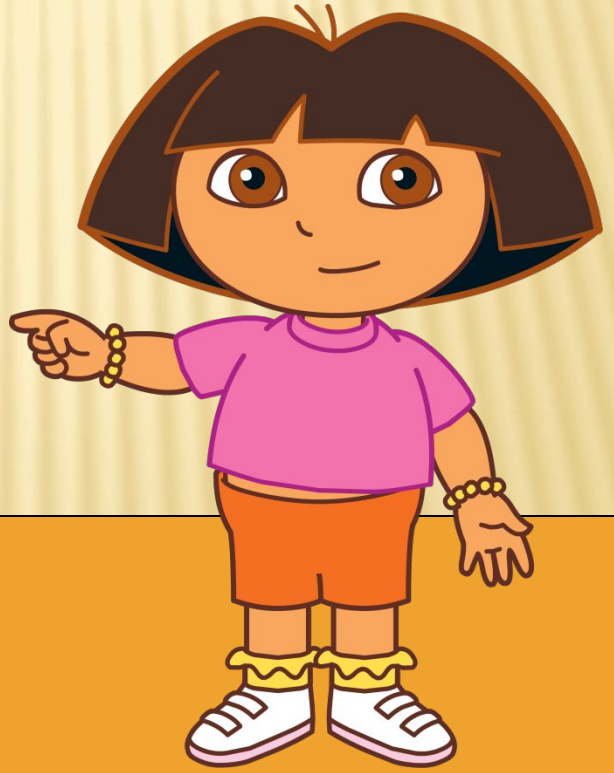

Определи время по часам.

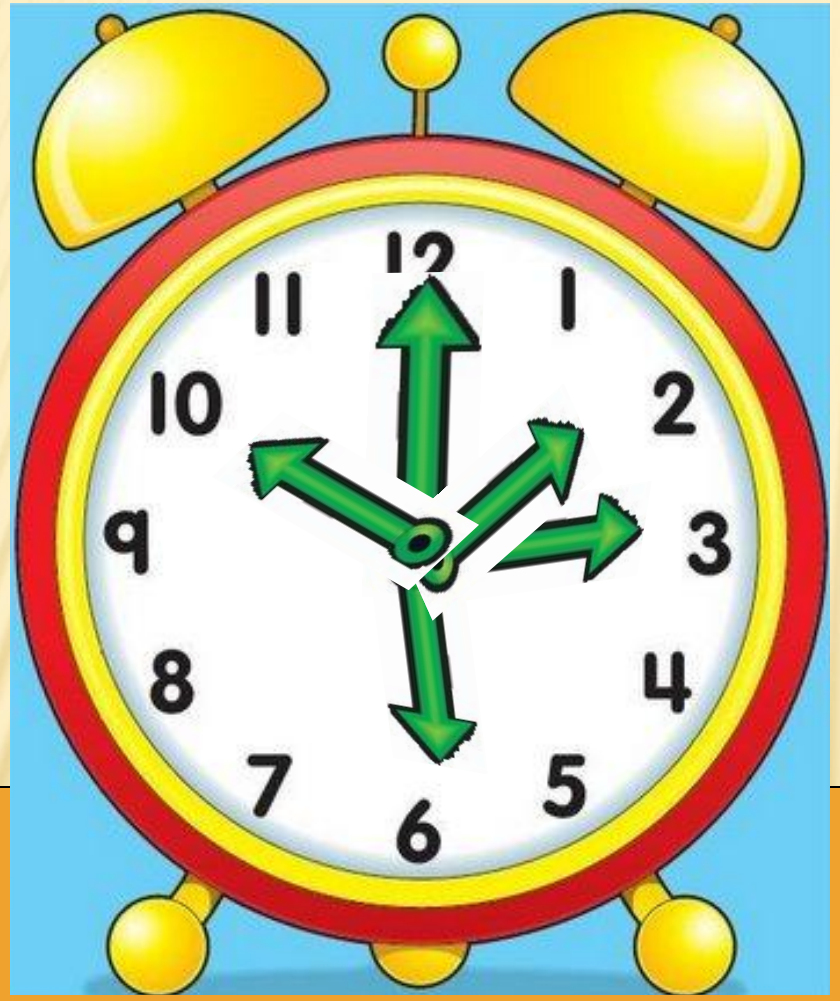

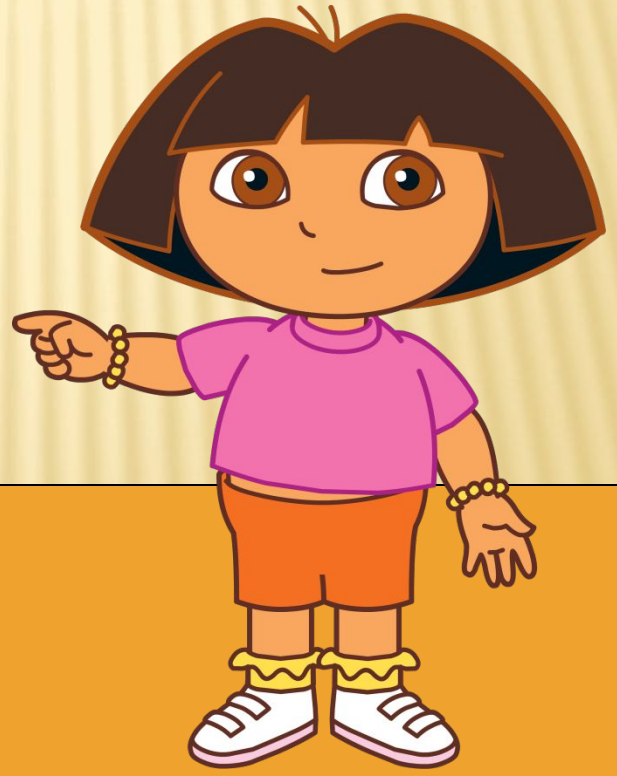

РАБОТА ПО УЧЕБНИКУ

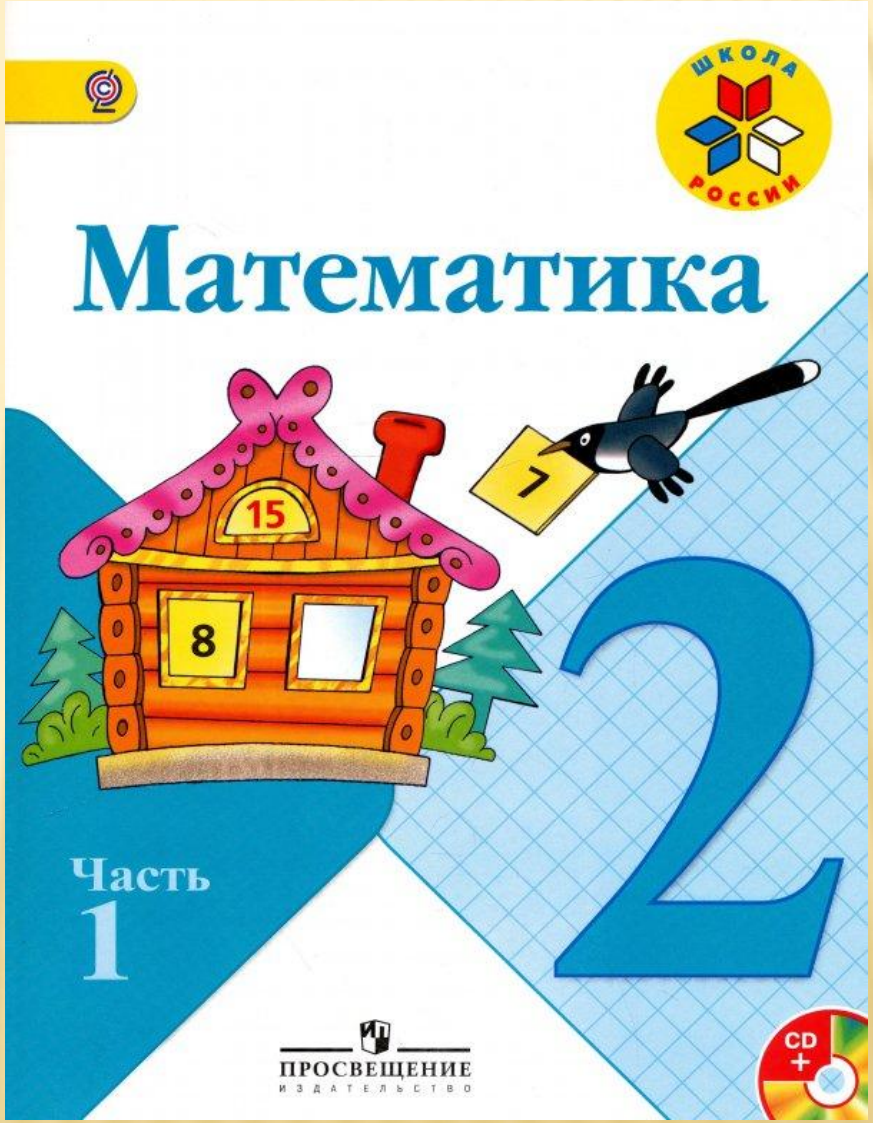

Стр.31 № 3

Определи время по часам.

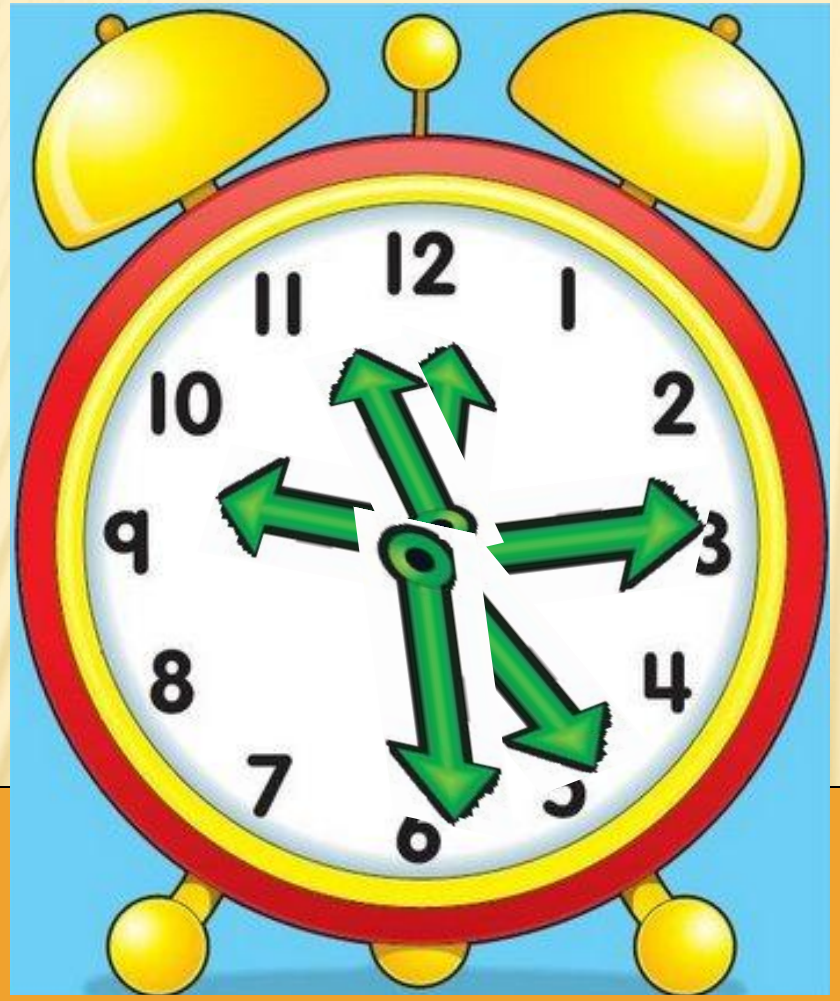

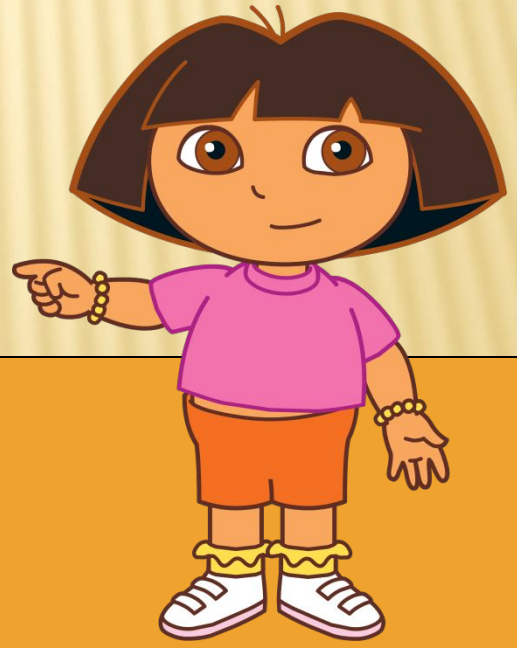

30 минут -
не говорят.
Говорят: половина

Определи время по часам.

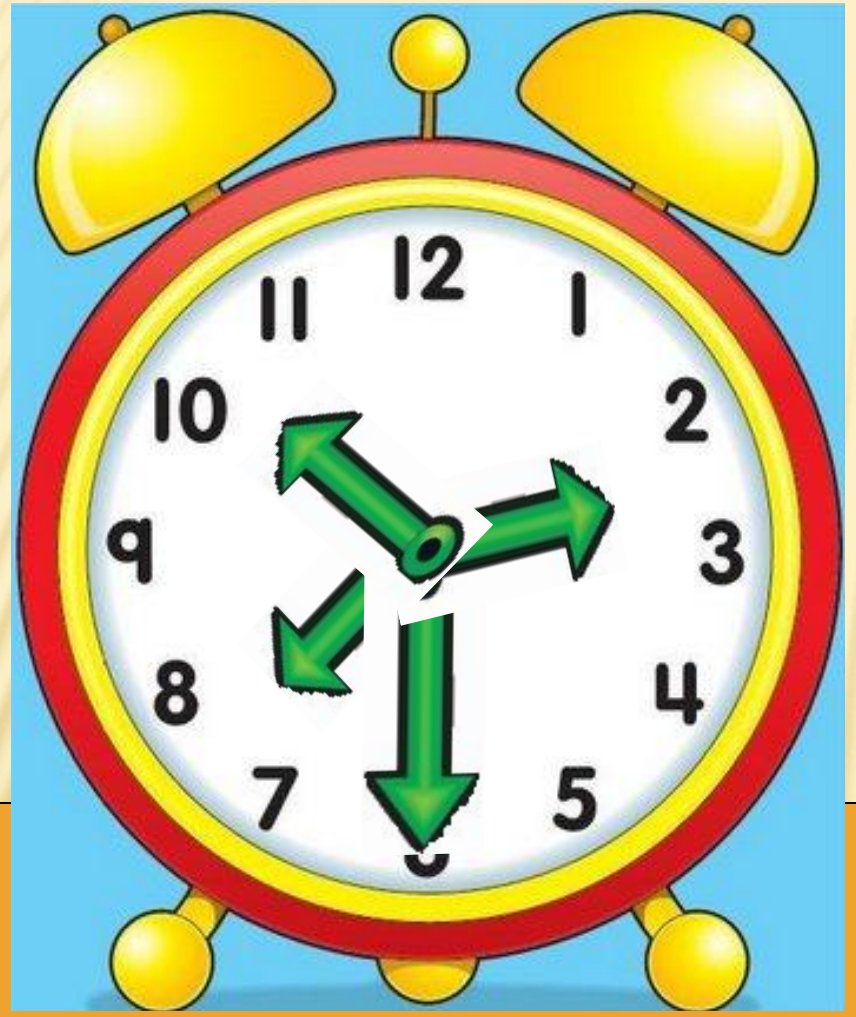

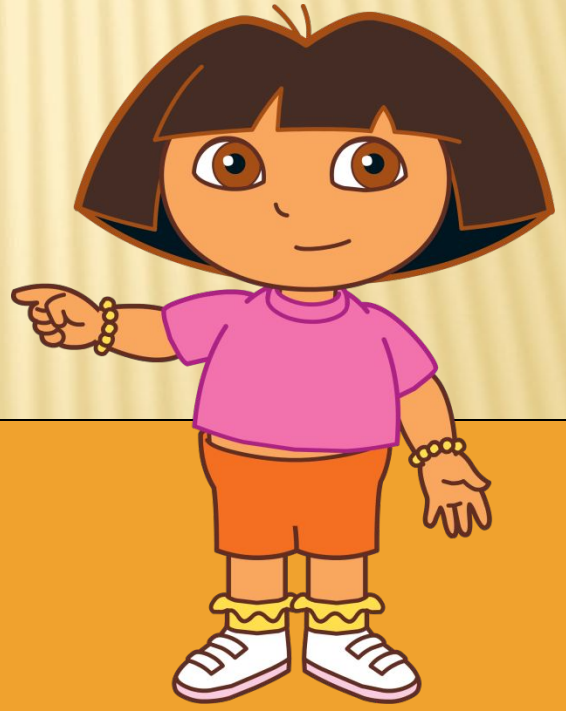

За 1 минуту:

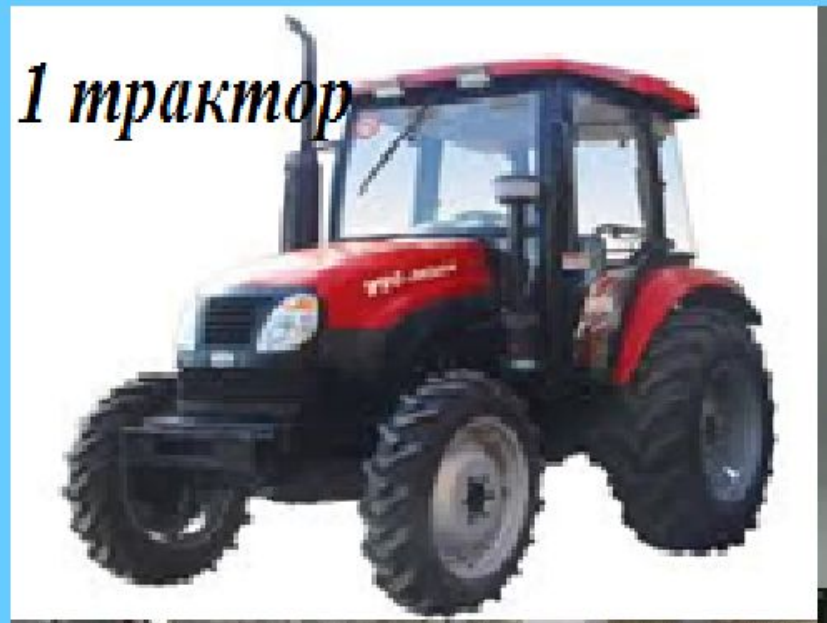

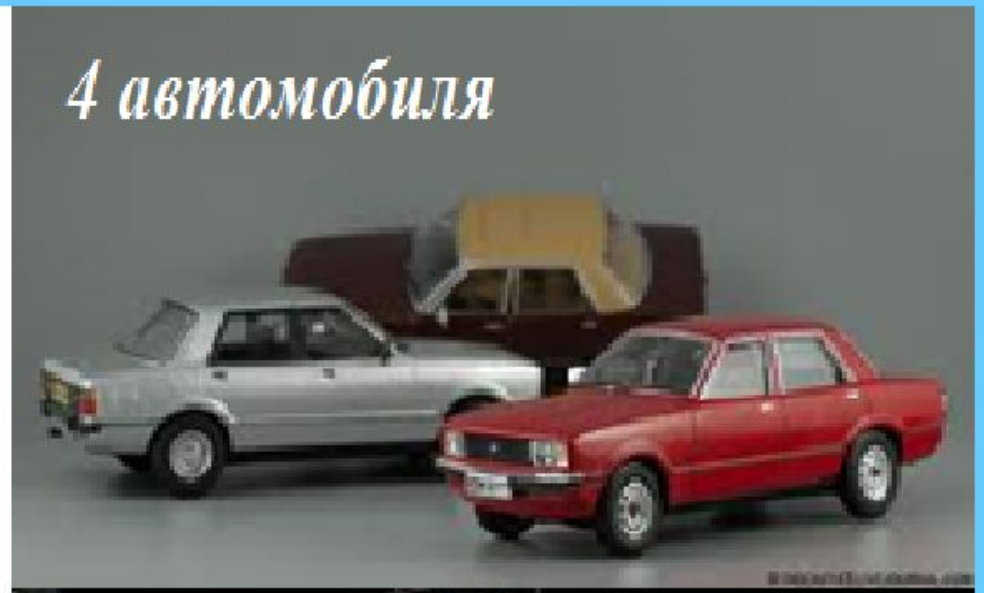

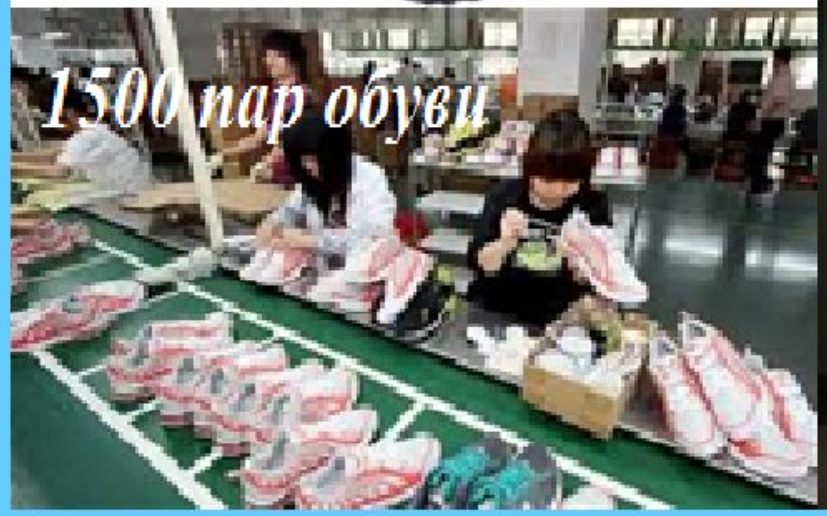

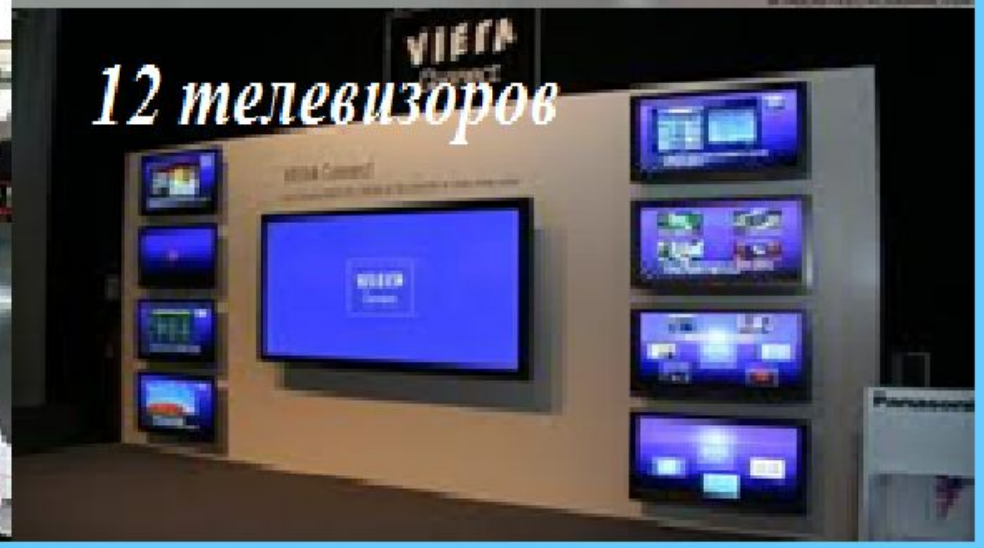

КОГДА МЫ ГОВОРИМ: «МИНУТНОЕ ДЕЛО»?

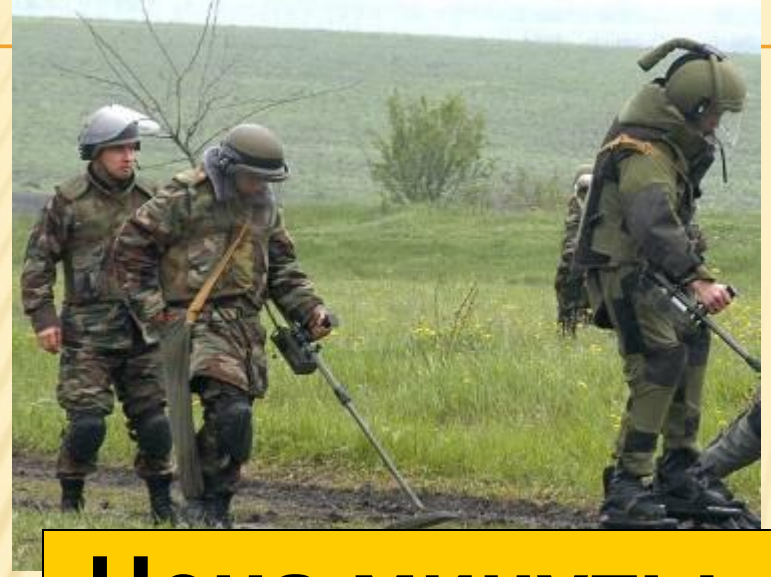

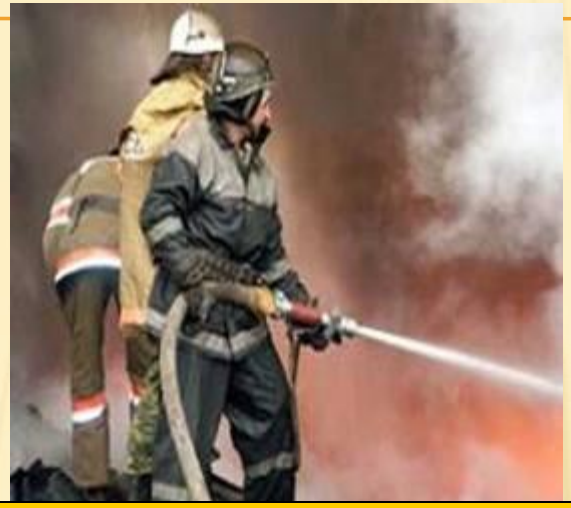

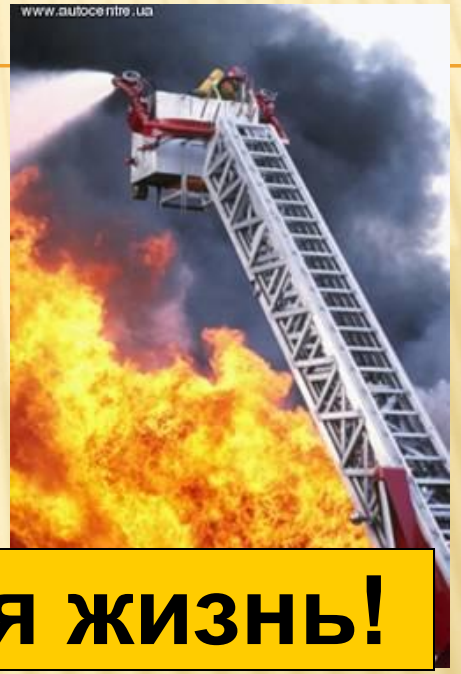

Цена минуты- человеческая жизнь!

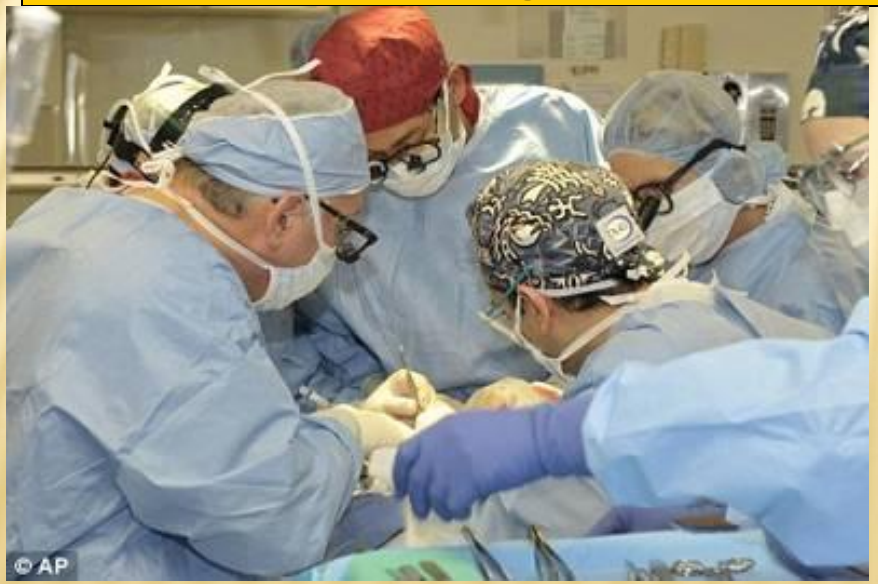

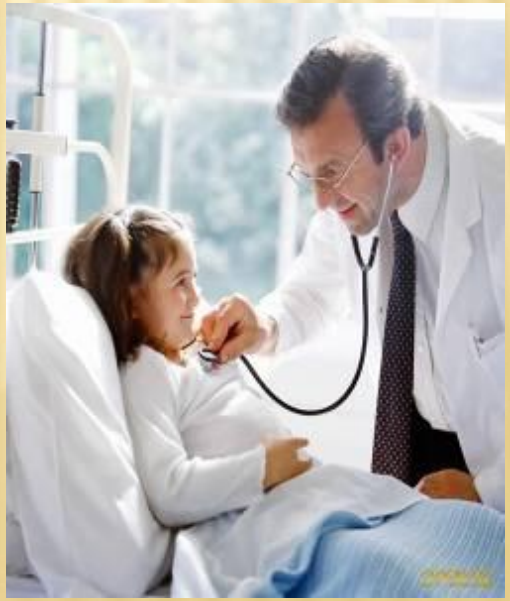

ПРОВЕРЬ СЕБЯ

1	60+8=68	6	7+7=14
2	68-8=60	7	14-7=7
3	60-10=50	8	6+8=14
4	40+20=60	9	14-8=6
5	70-50=20	10	14-6=8

МОЁ НАСТРОЕНИЕ

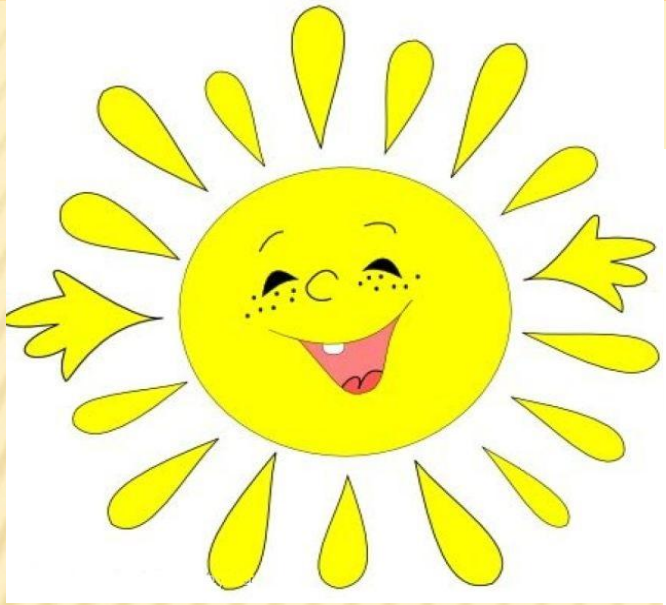

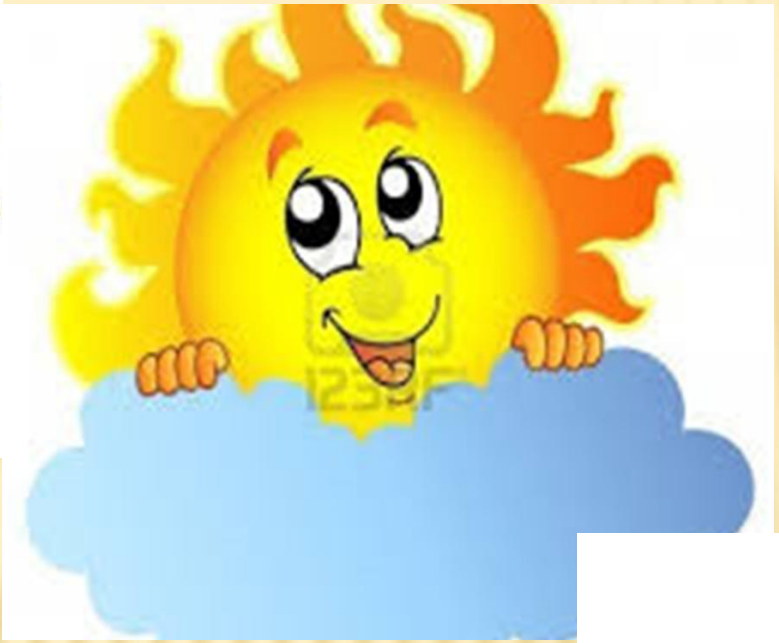

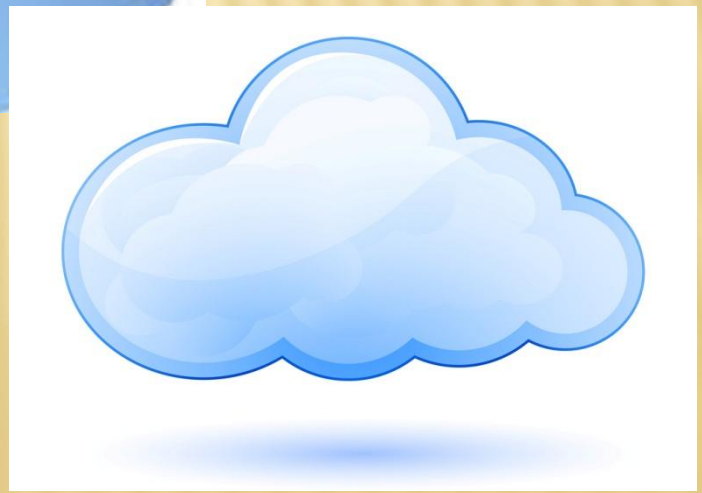

ДОМАШНЕЕ ЗАДАНИЕ

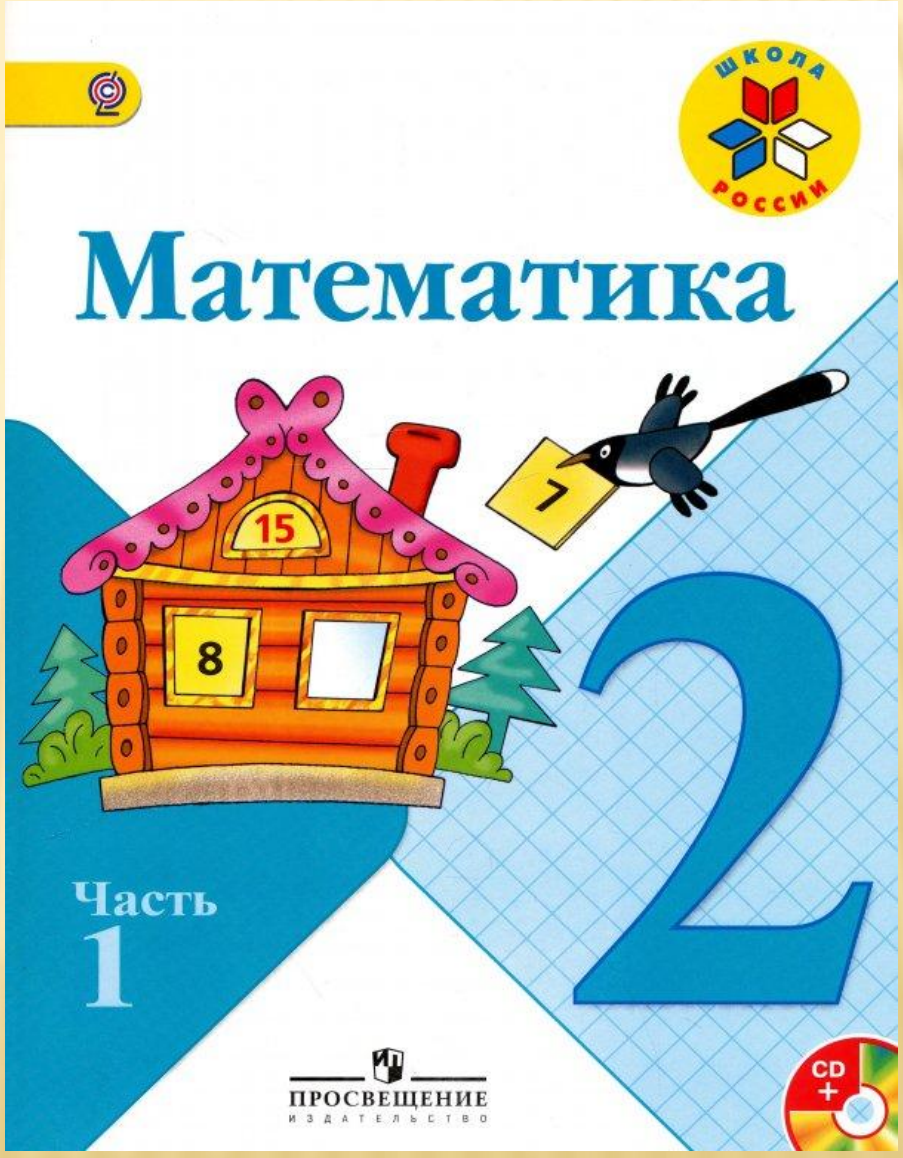

С.31 №4 № 5

Береги свое и чужое время!

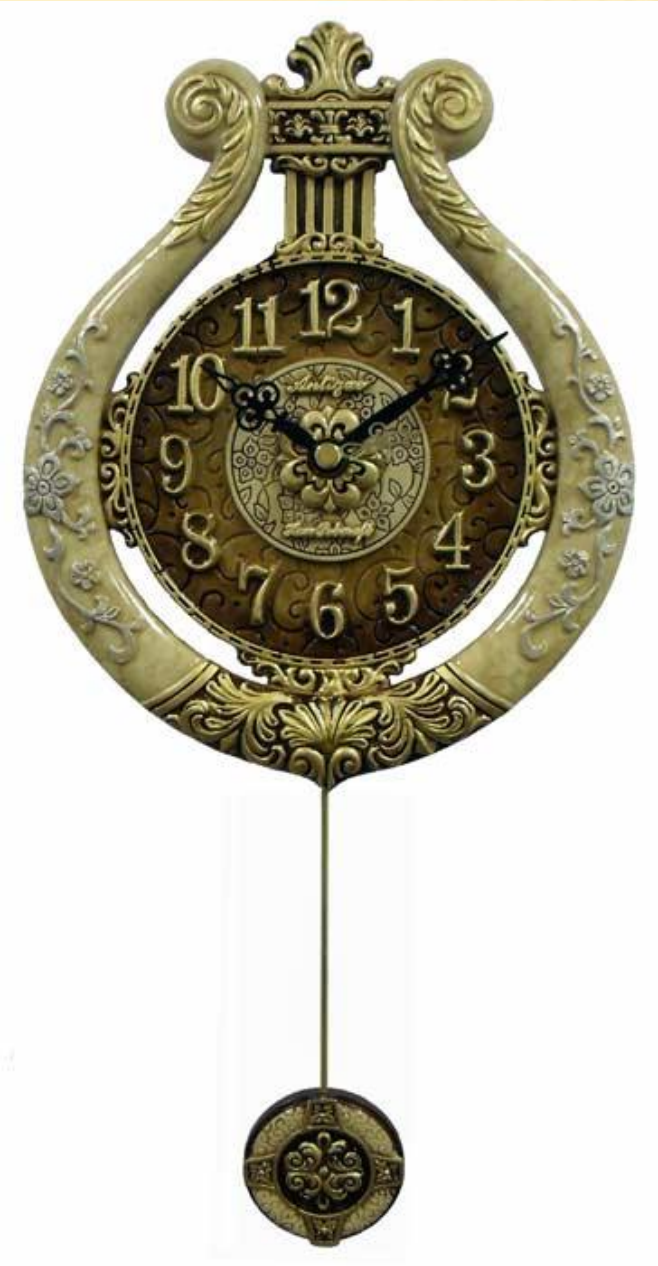