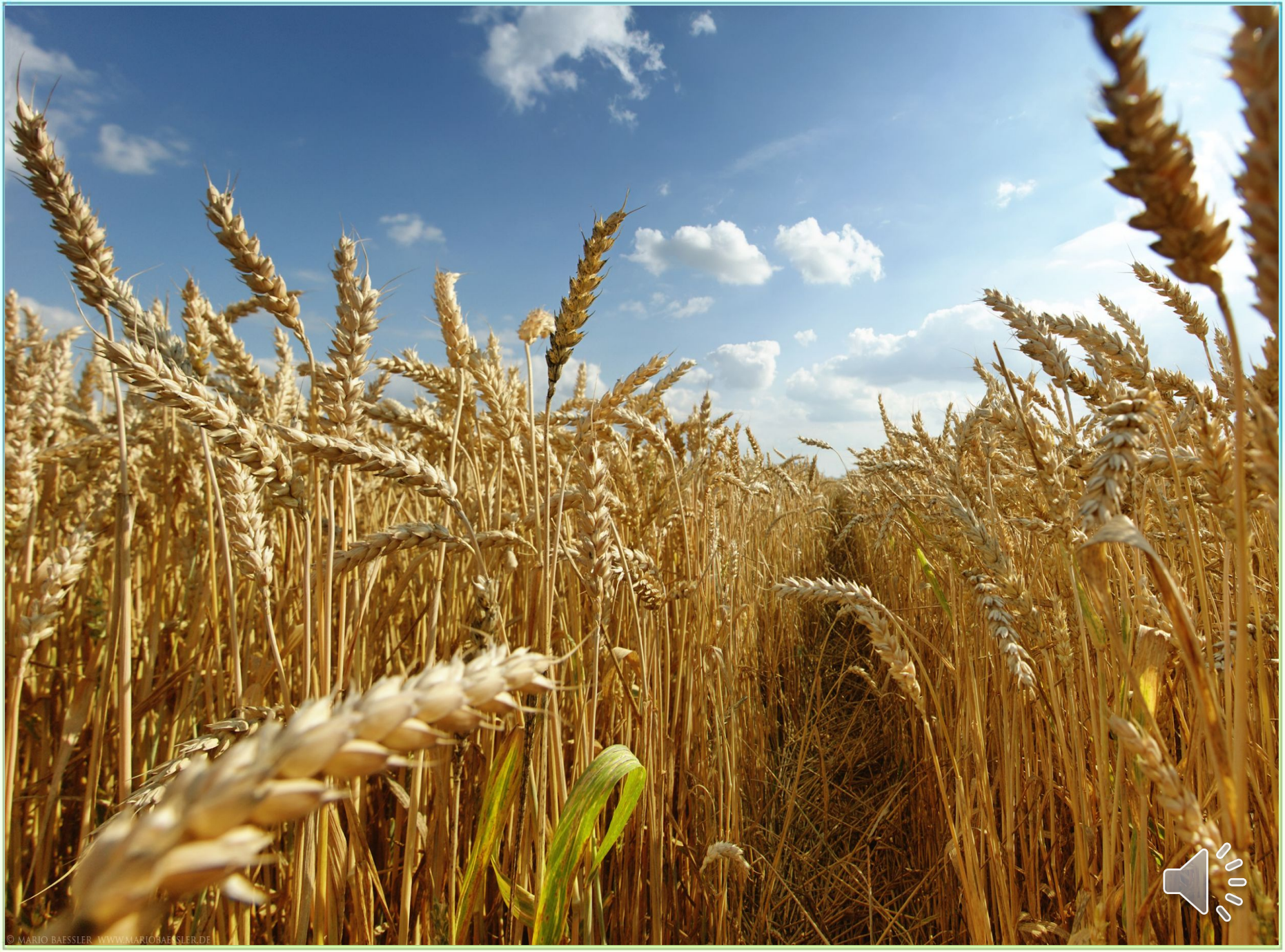
© MARIO BAESSLER WWW.MARIOBAESSLER.DE

Урок
математики в 1 классе

Лесная математика

Кто где живёт

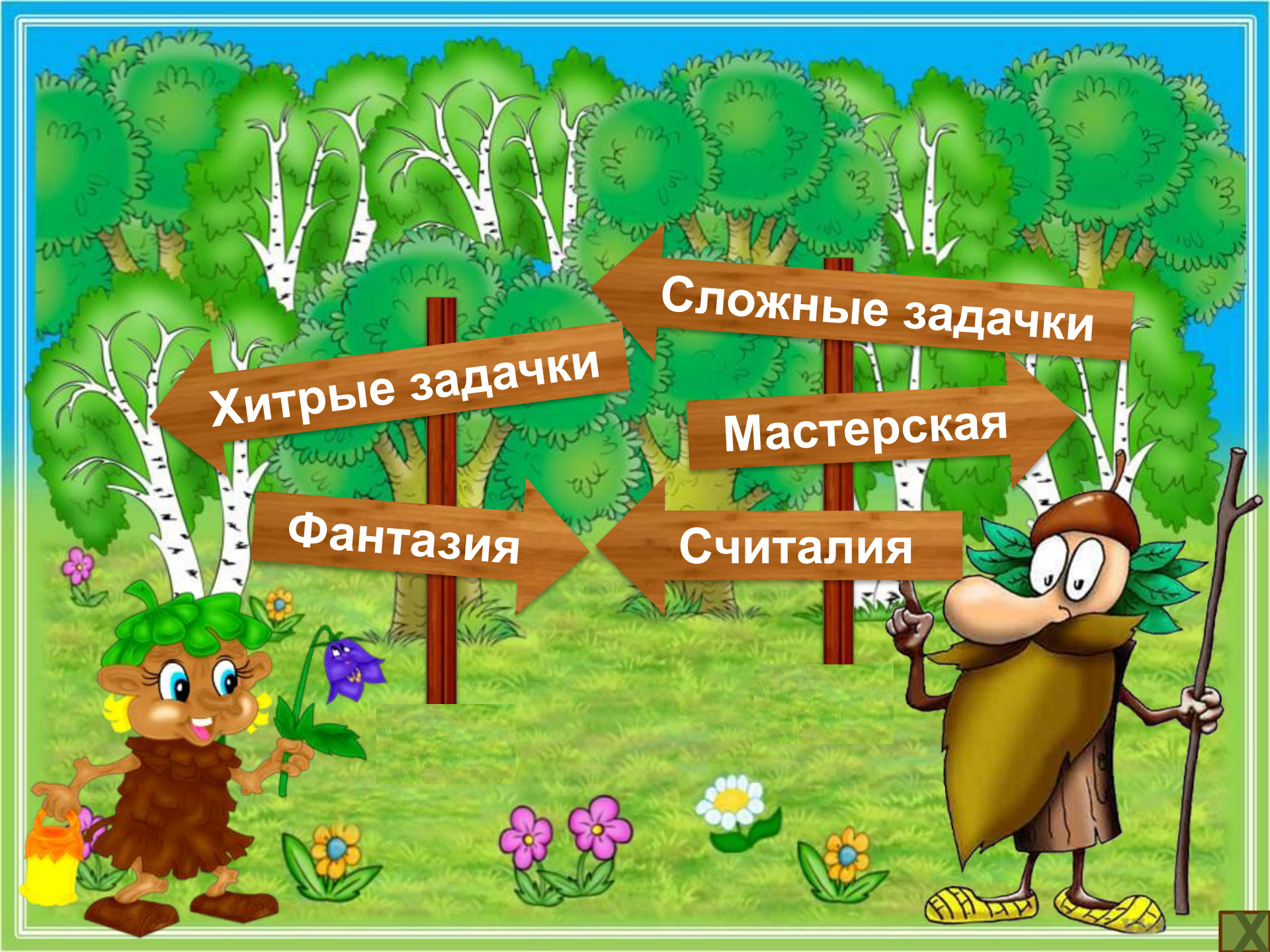
Сложные задачки
Хитрые задачки
Мастерская
Фантазия
Считалия

Задание 1

Знаешь ли ты состав чисел?

Дорисуй до 6

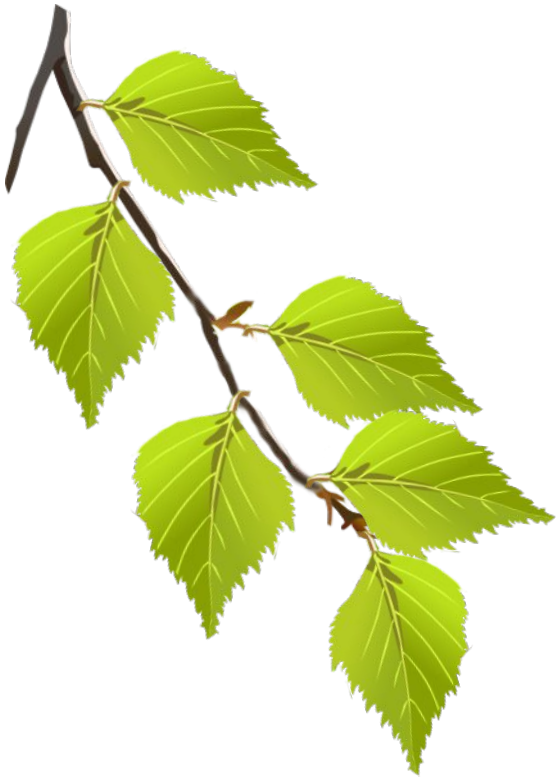

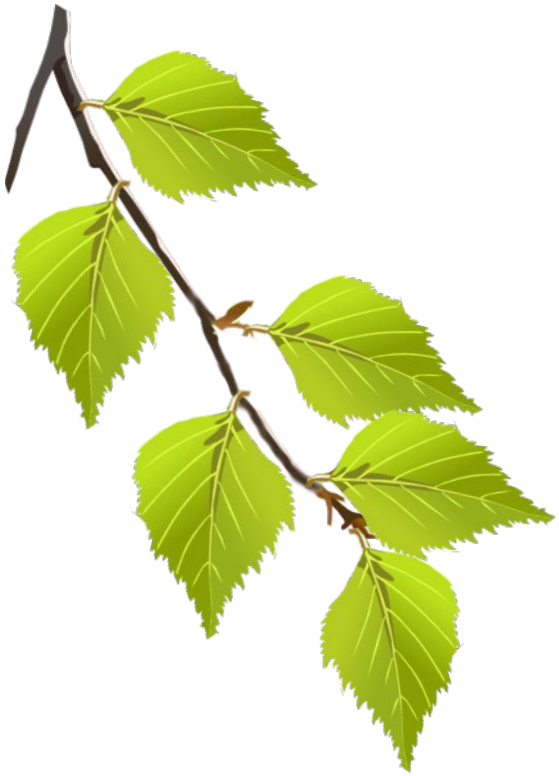

6 = 4+ 2

6 = 5+ 1

Дорисуй до 7

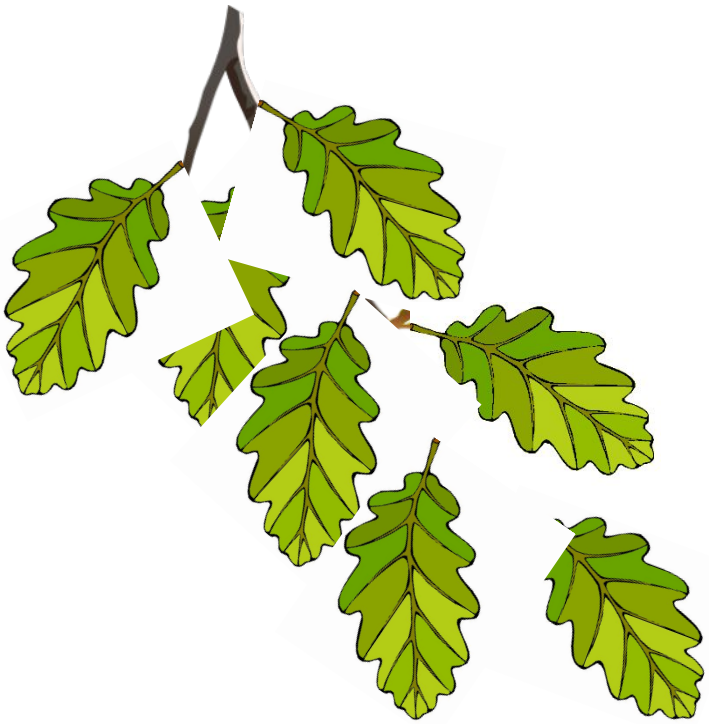

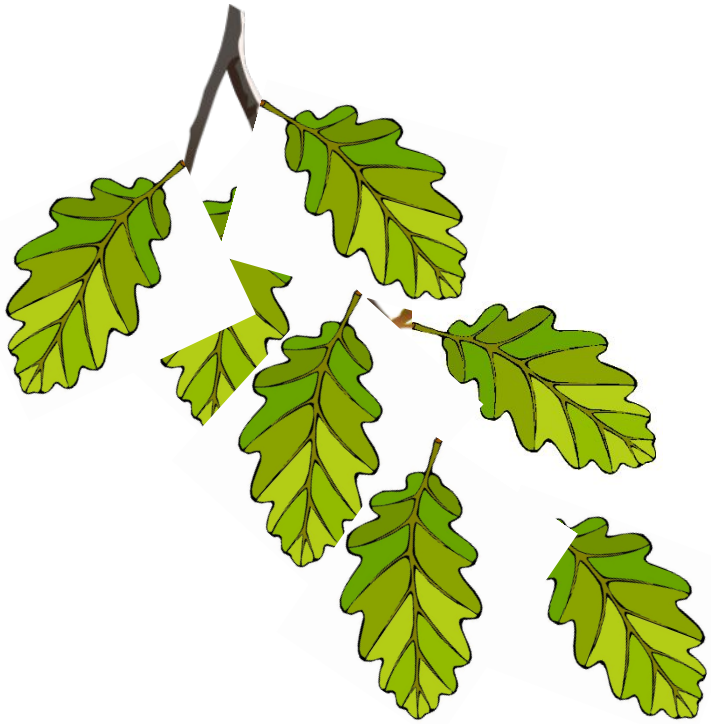

7 = 4+ 3

7 = 5+ 2

Найди такой путь, чтобы сумма чисел от старта до финиша была равна 9

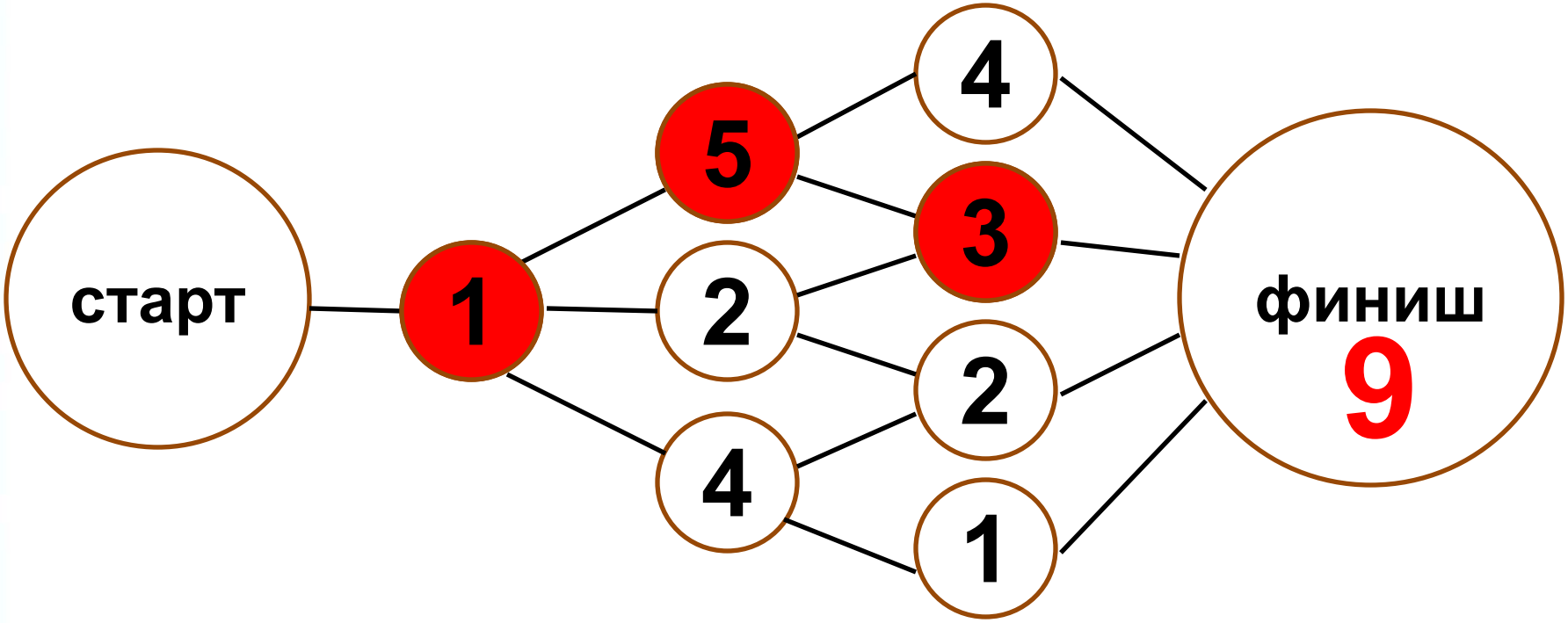

1 + 5 + 3 = 9

Найди такой путь, чтобы сумма чисел от старта до финиша была равна 10

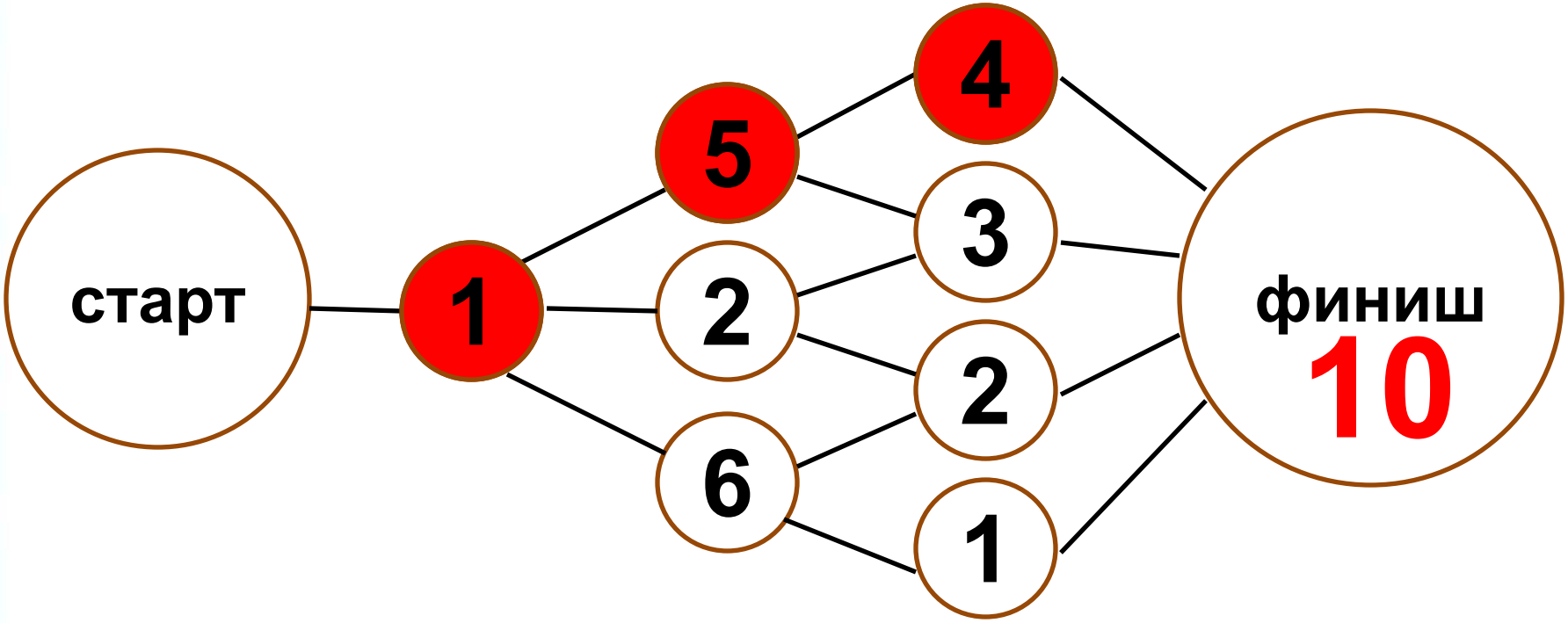

1 + 5 + 4 = 10

Кукушка

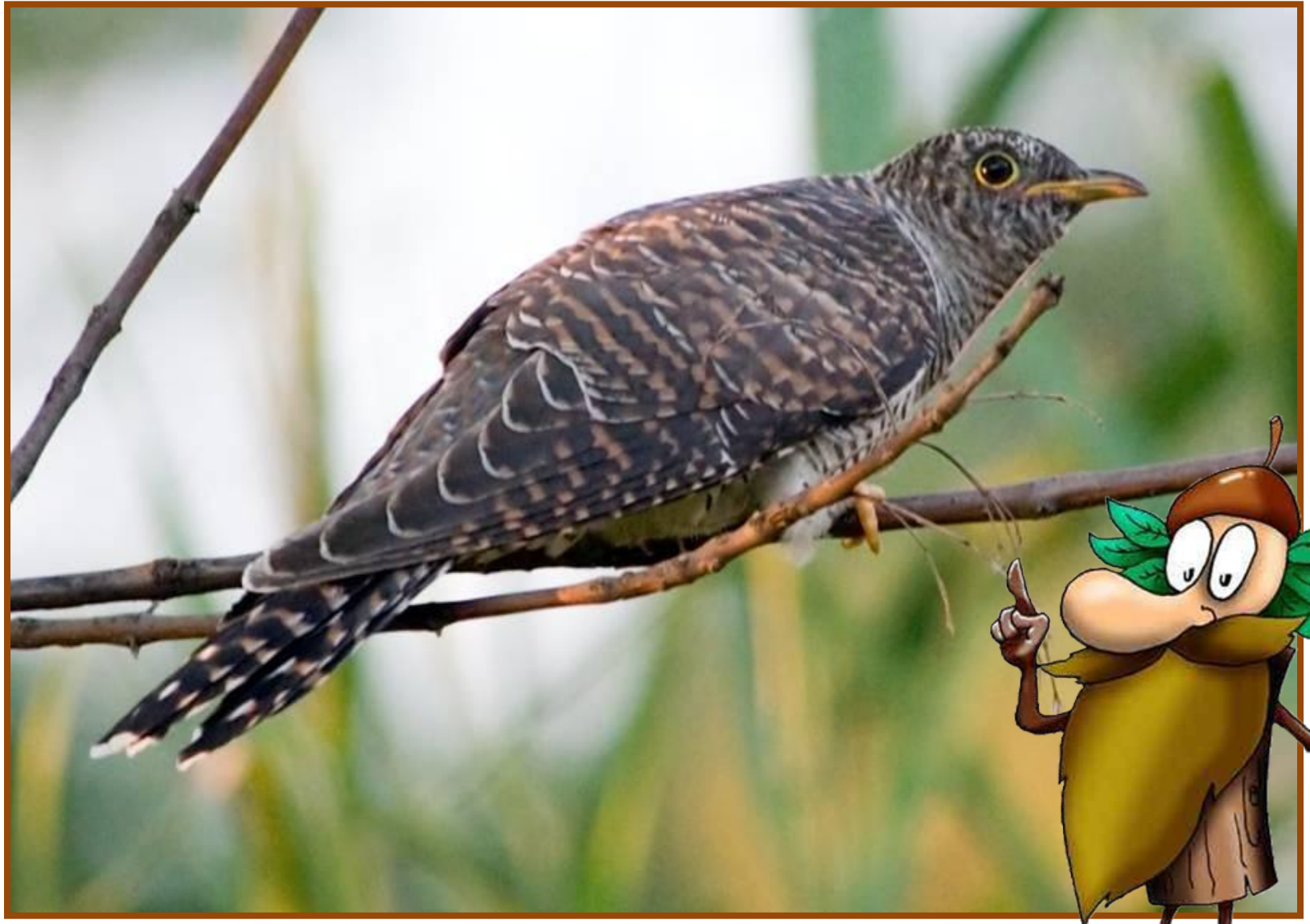

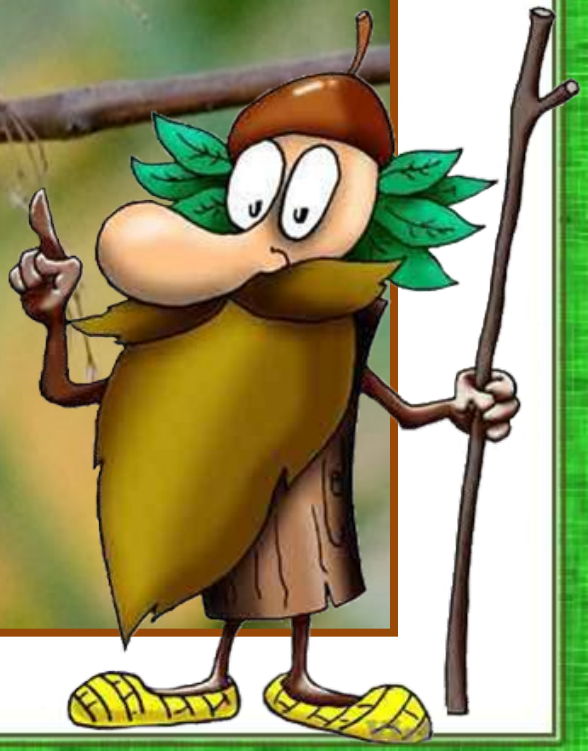

Иволга

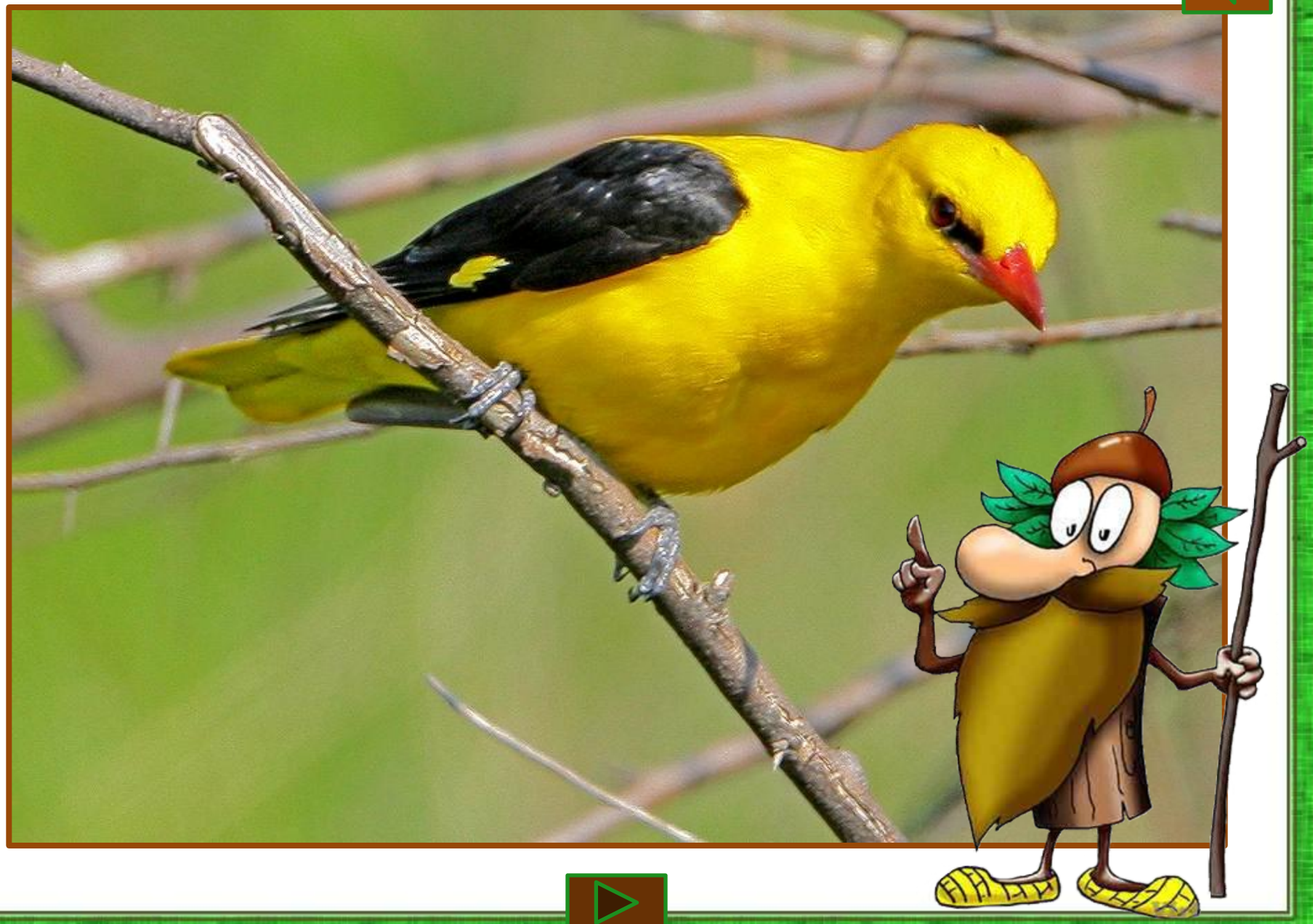

Задание 2

Реши задачу

Реши задачу

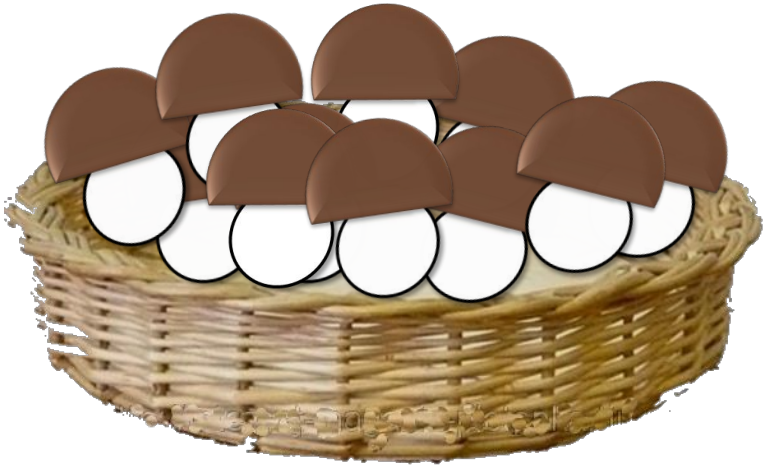

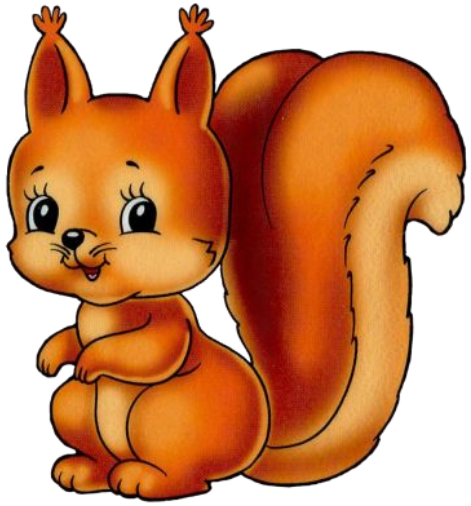

Белочка собрала грибы и повесила их сушиться. На верхней ниточке висел 1 гриб. На каждой следующей ниточке было на 1 гриб больше. Сколько всего грибов было у Белочки?

Решение задачи

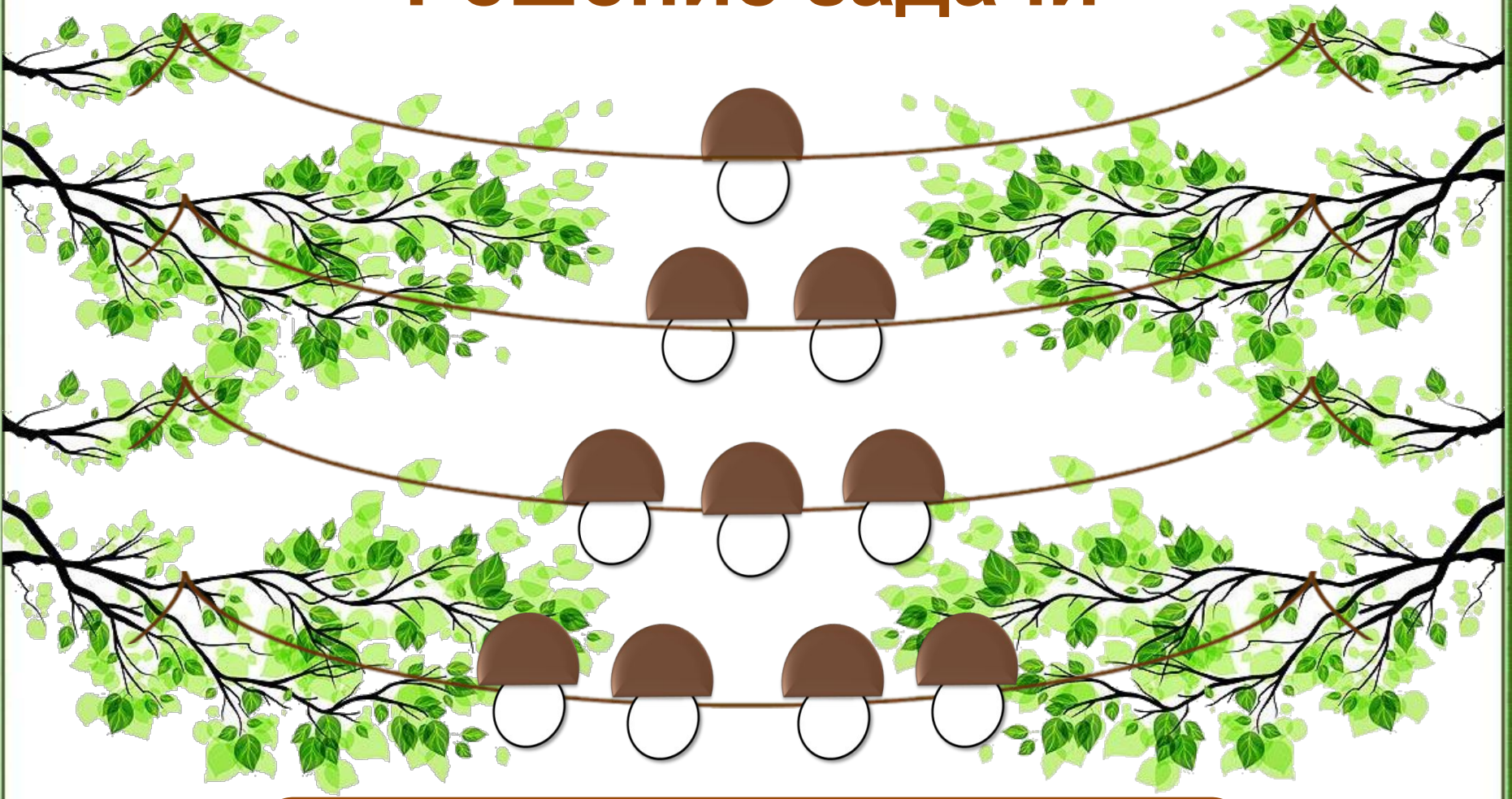

1 + 2 + 3 + 4 = 10

Косуля

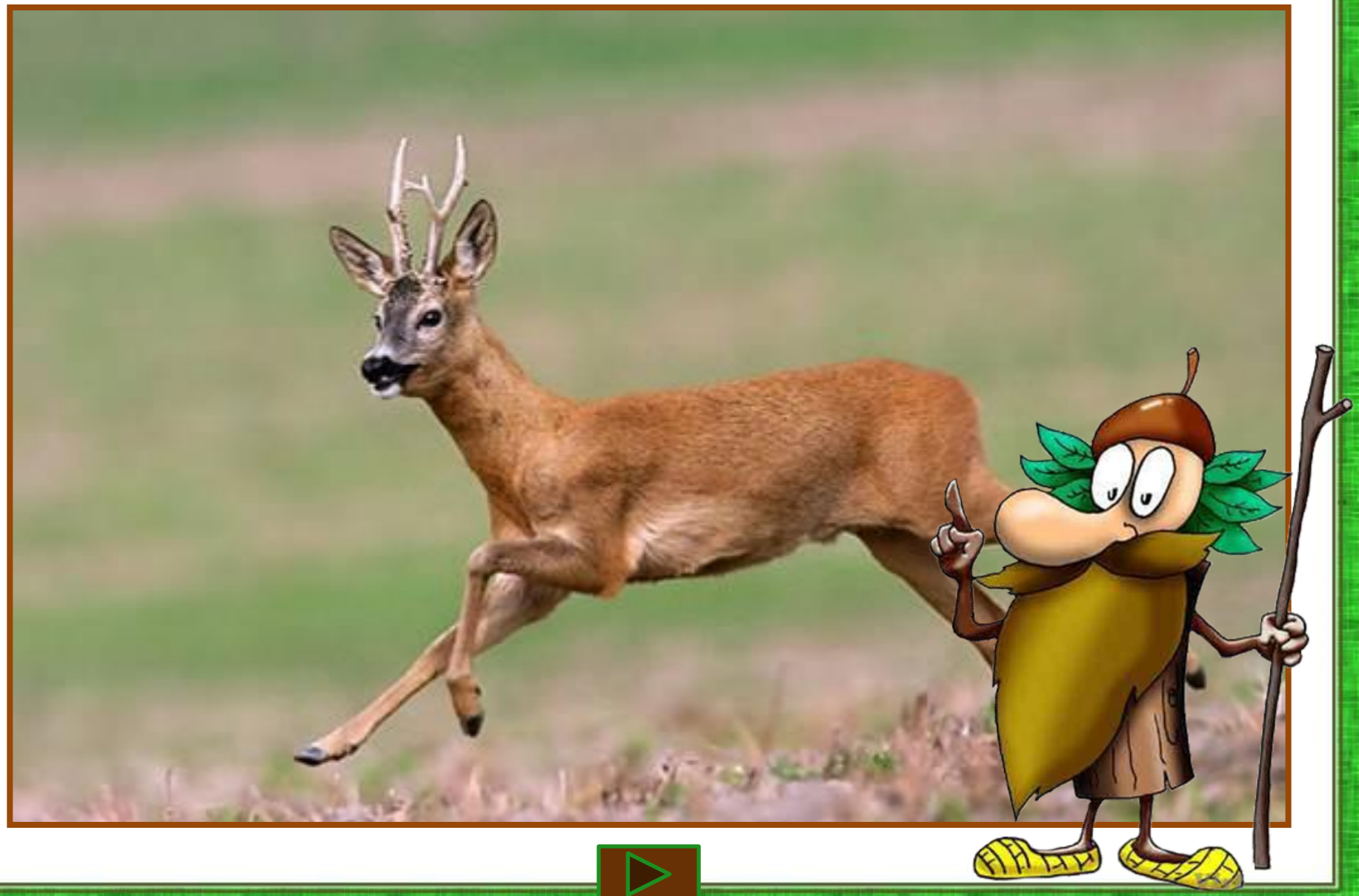

Куница

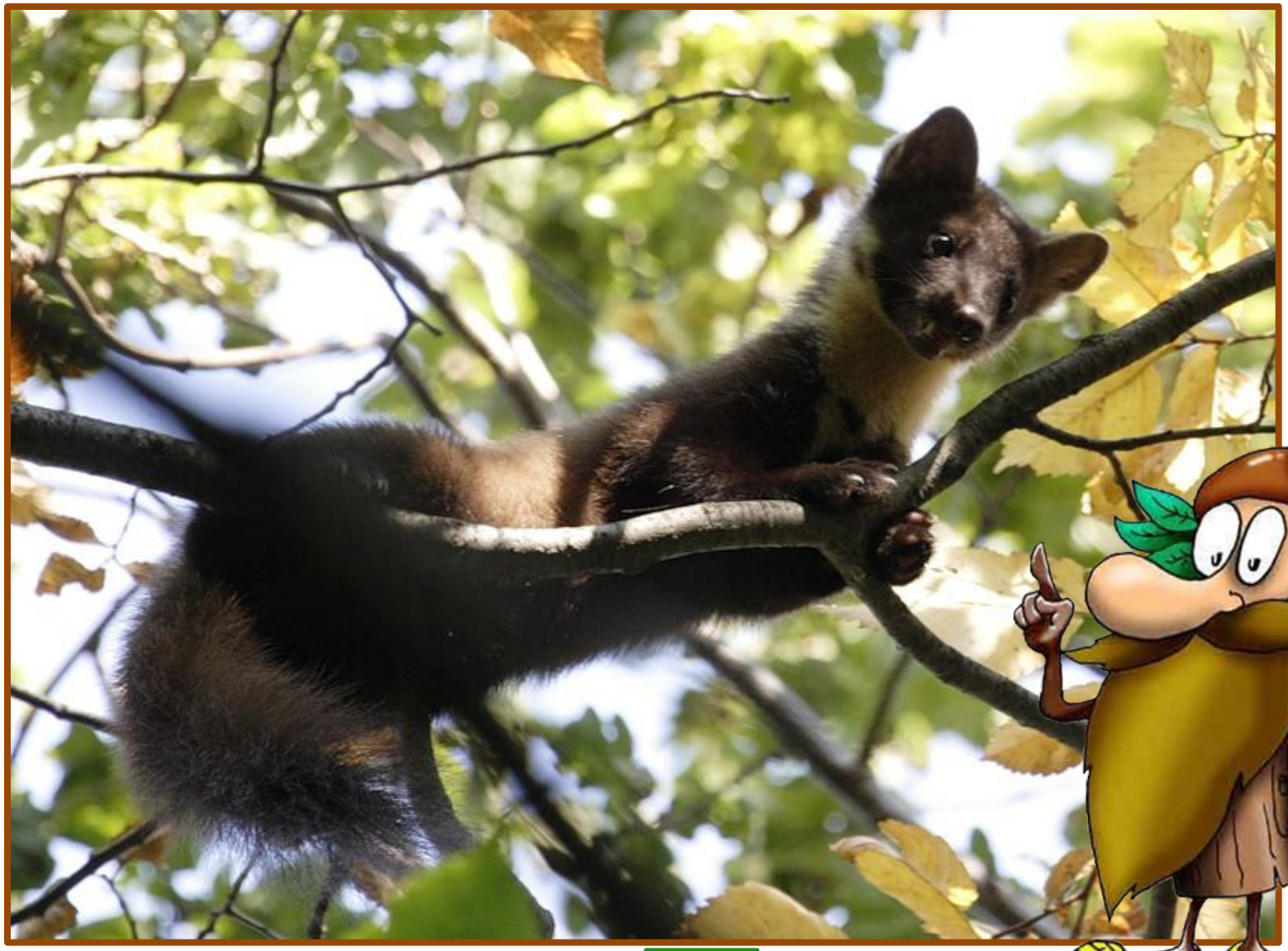

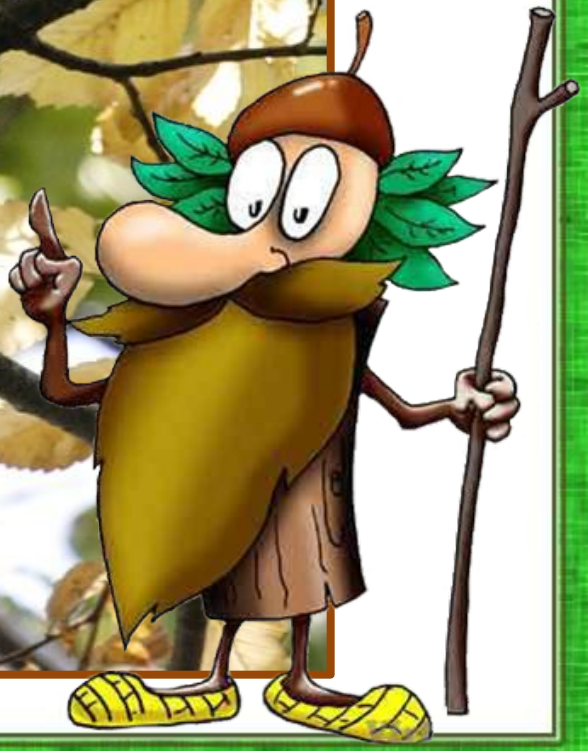

Кабан

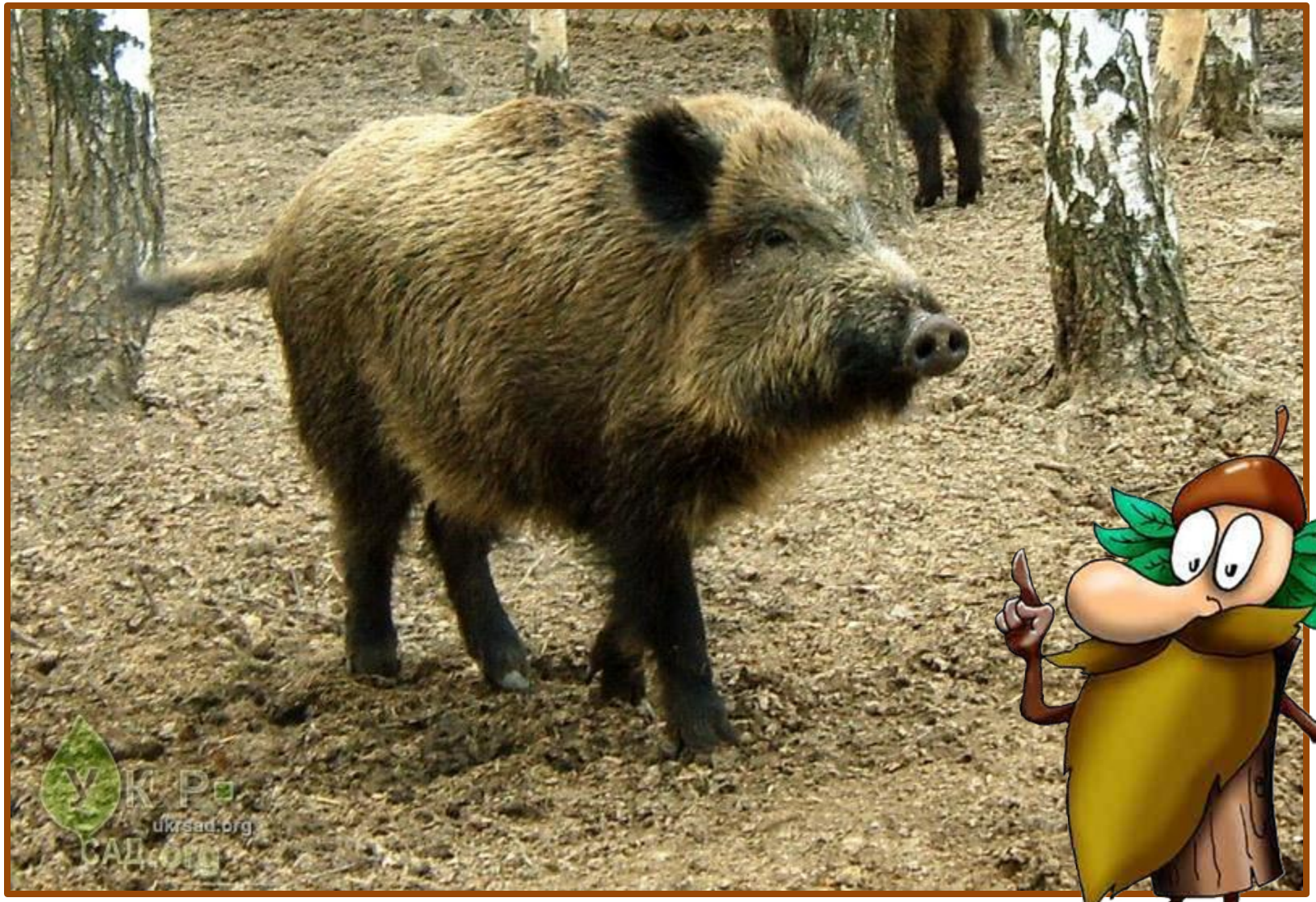

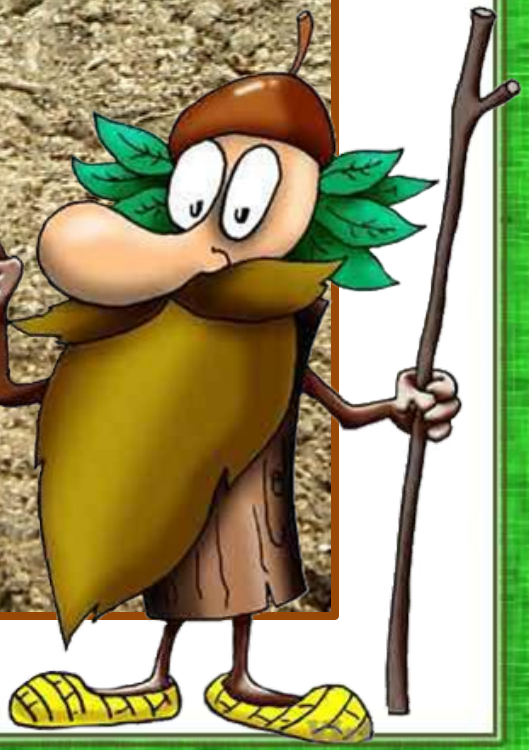

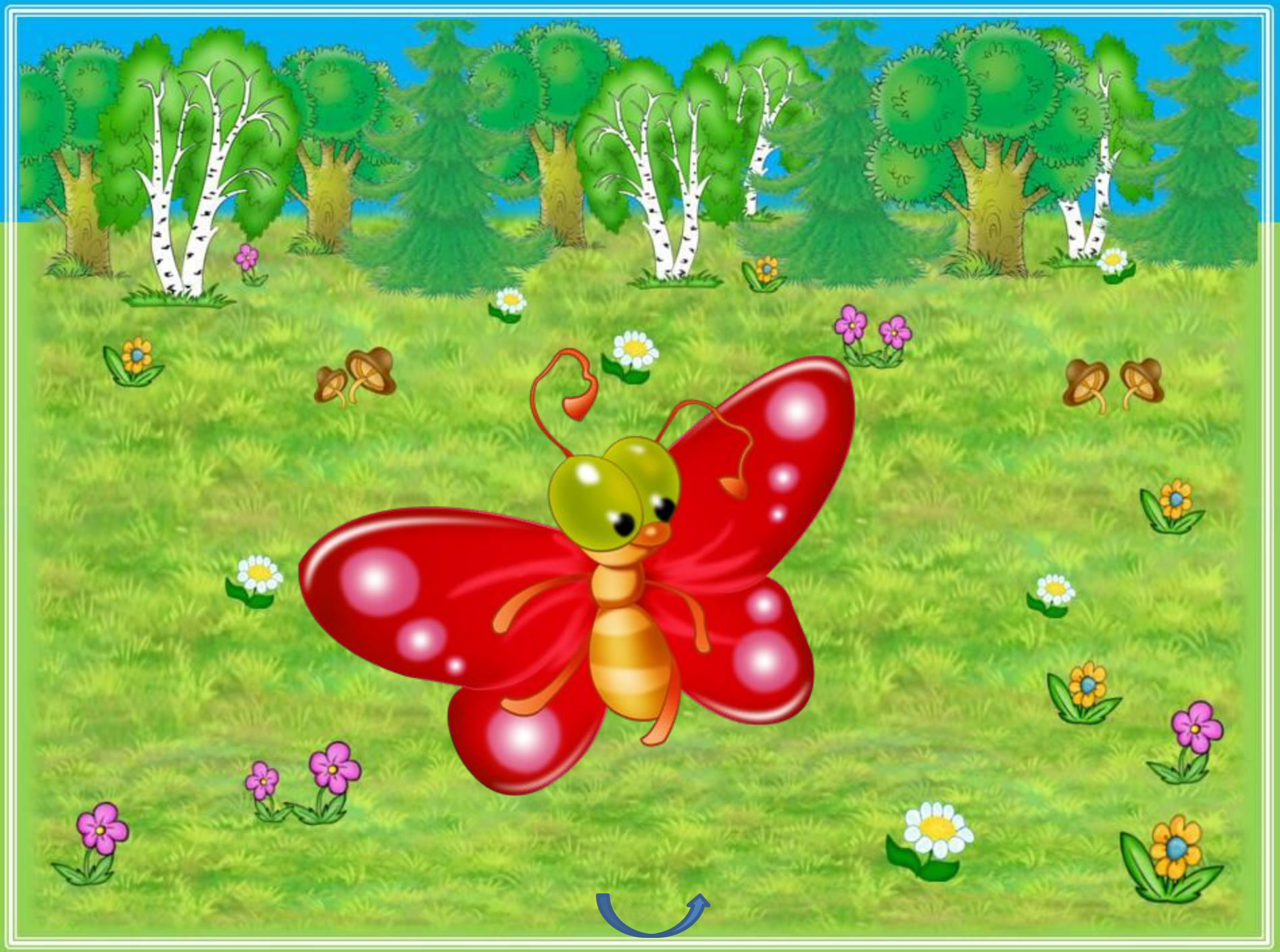

Задание 3

Найди и исправь ошибки

Найди и исправь ошибки

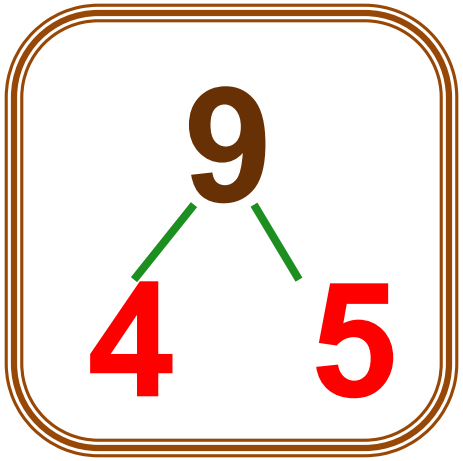

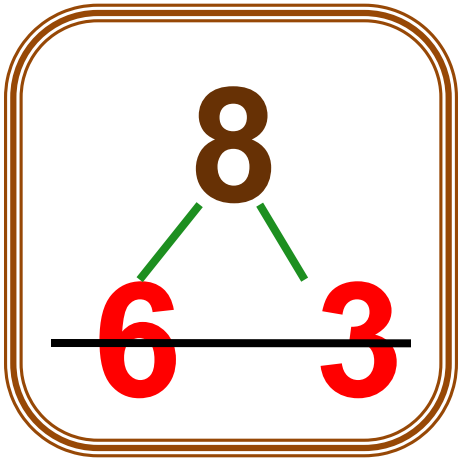

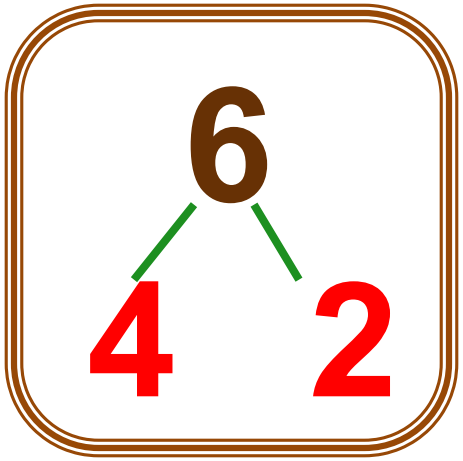

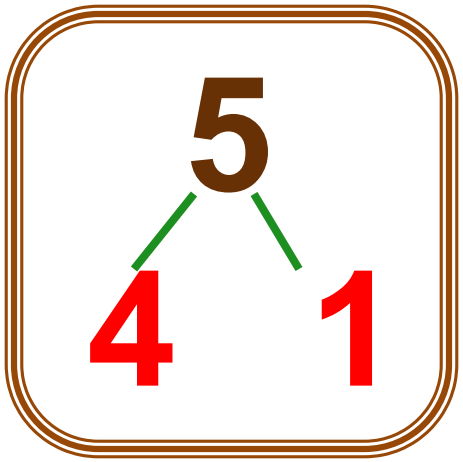

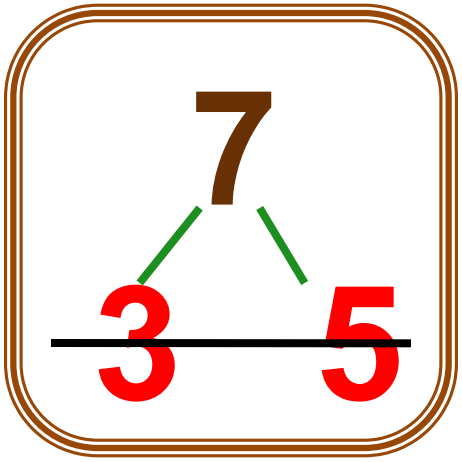

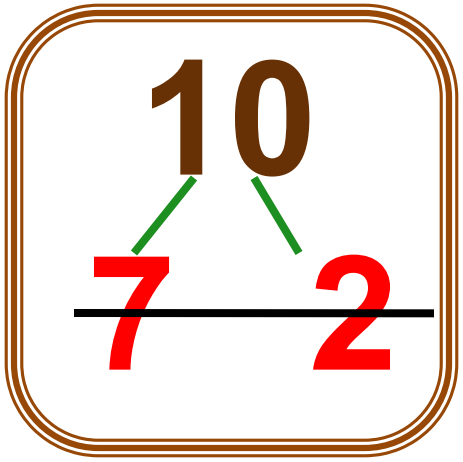

Уж

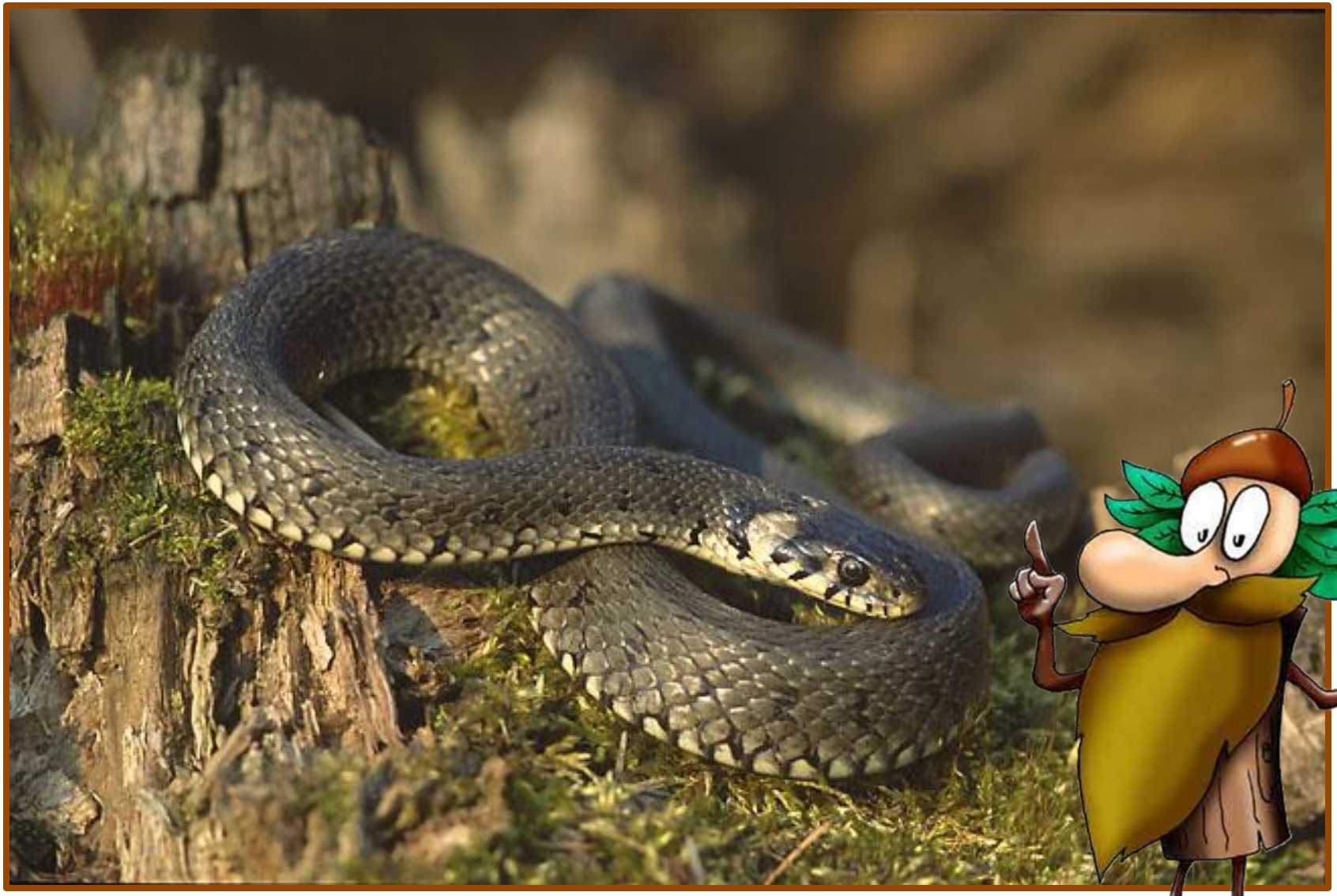

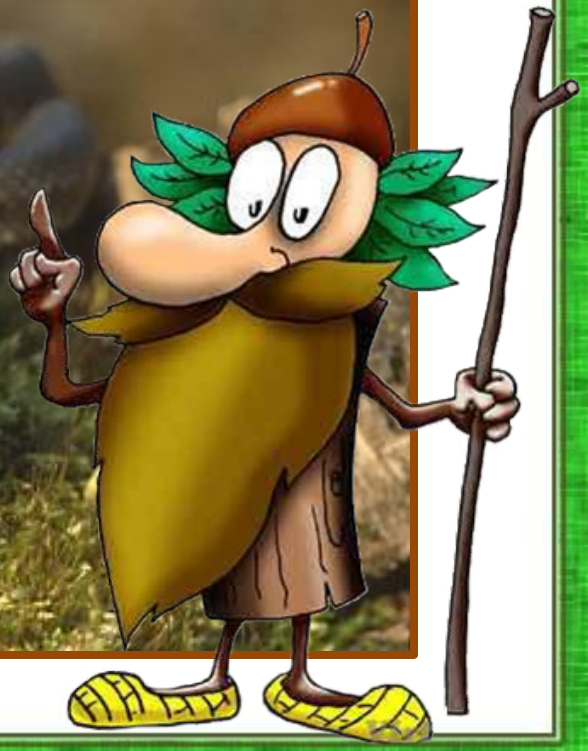

Ящерица

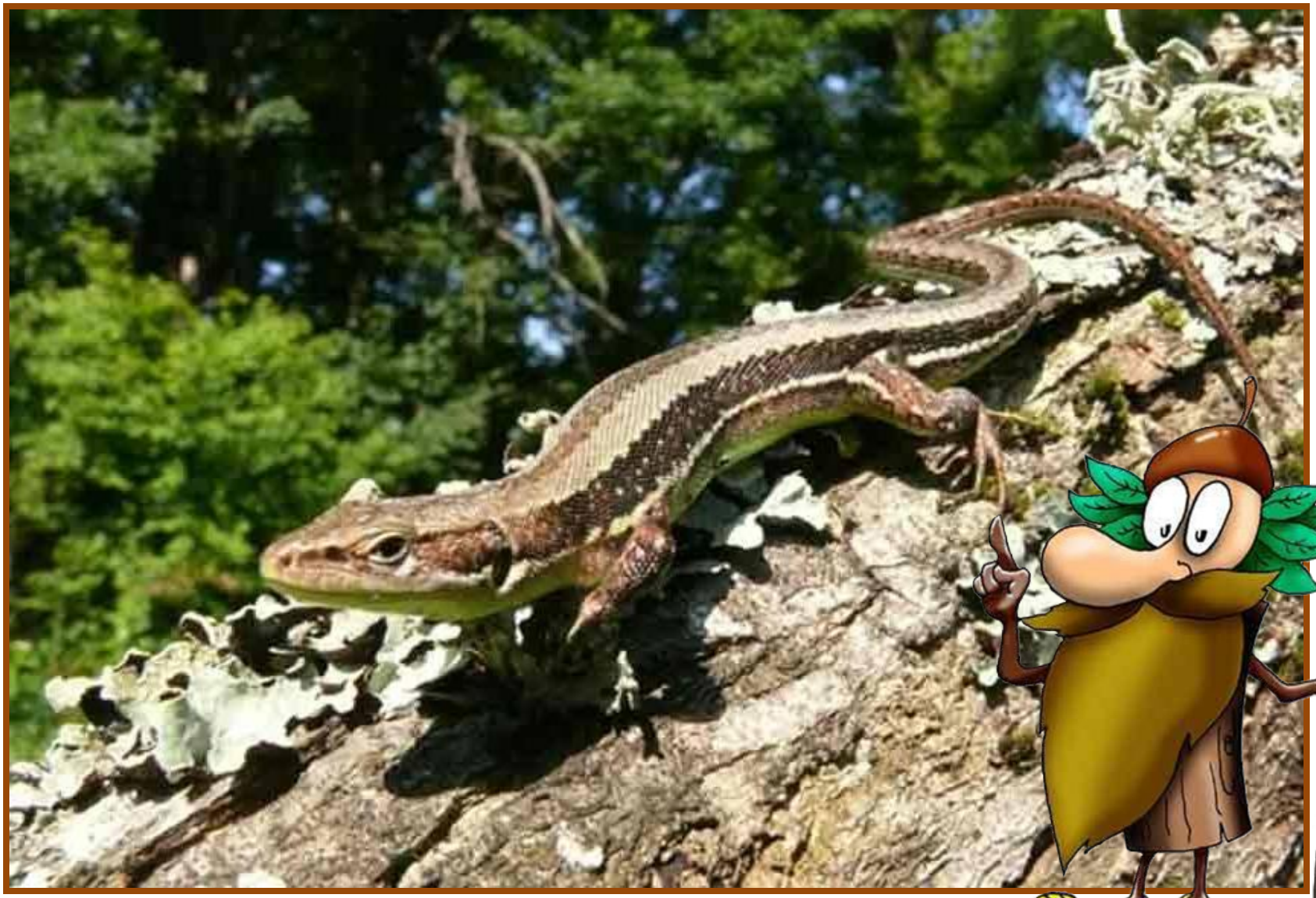

Задание 5

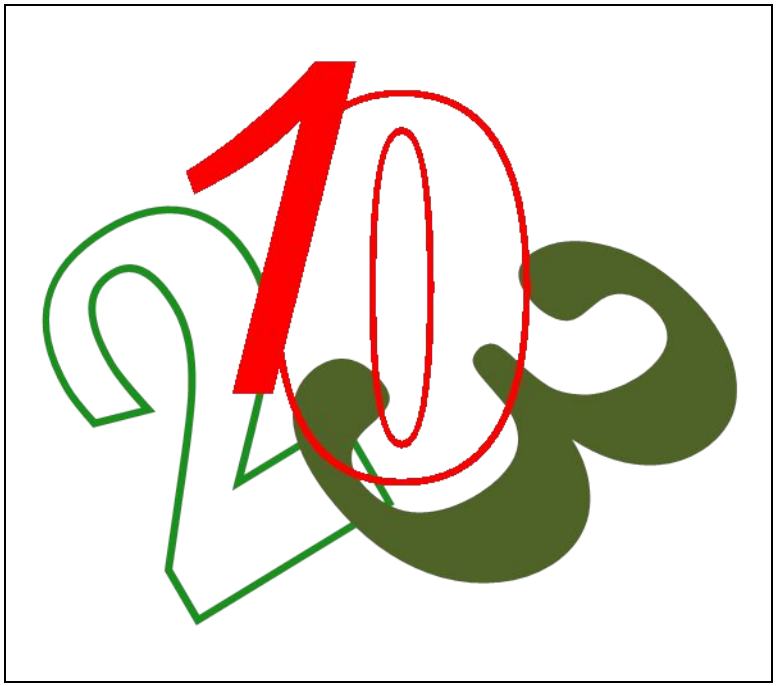

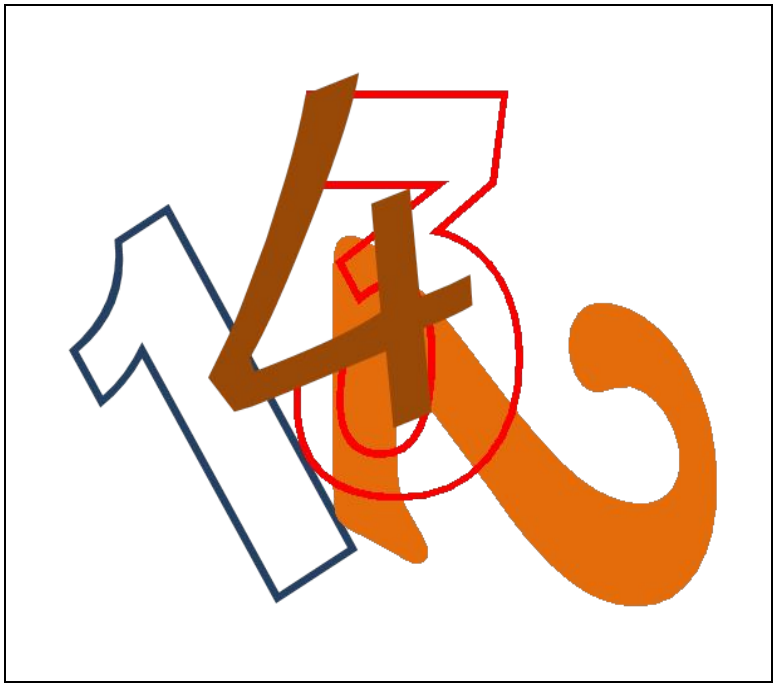

Рассмотри рисунки и запиши все цифры

Рассмотри рисунки и запиши все цифры, которые здесь нарисованы

0 +1 +2 +3 = 6

1+2+3+4=10

Насекомые в лесу

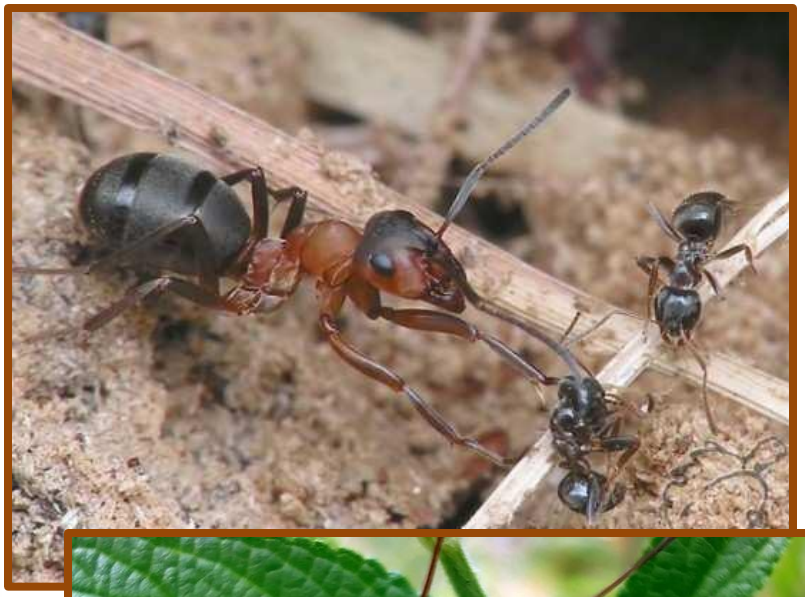

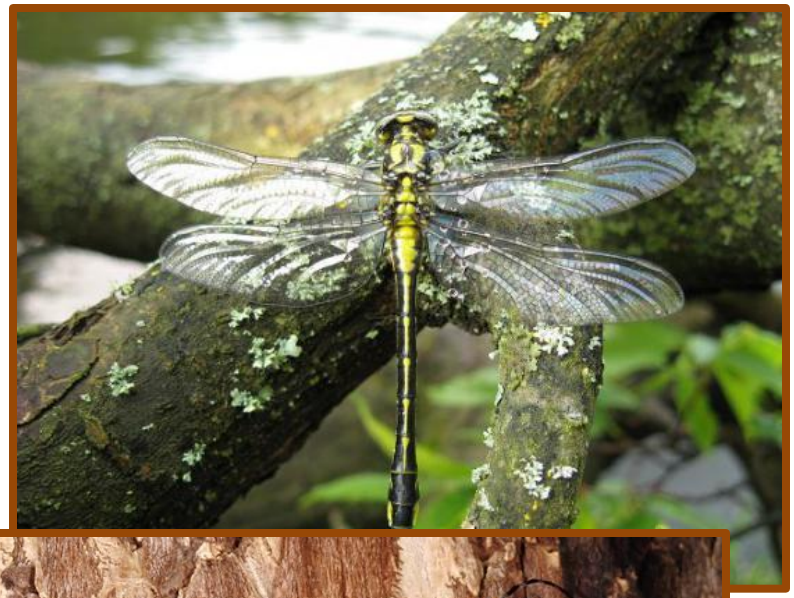

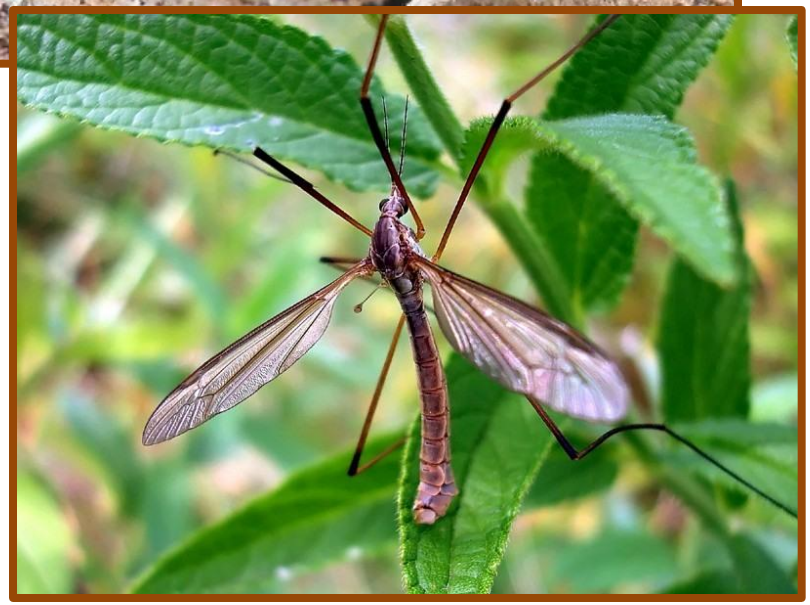

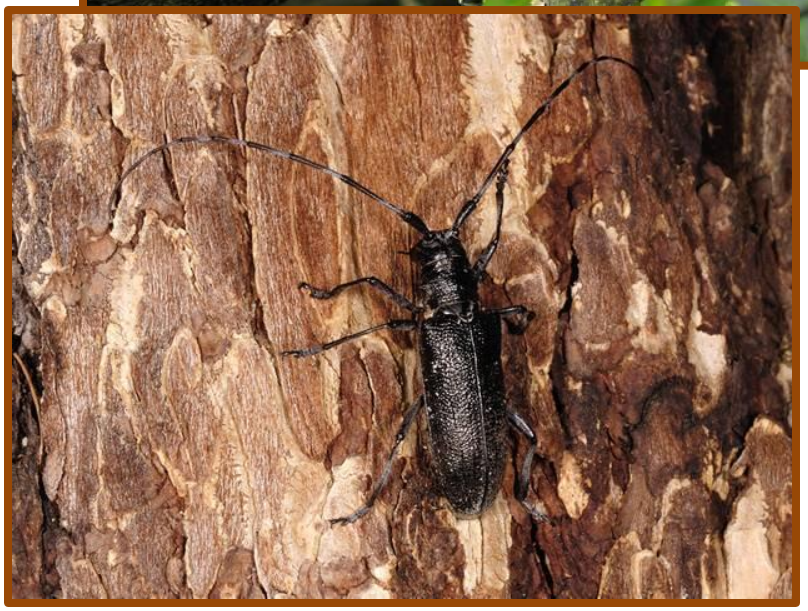