1 вариант	2 вариант
(47 + 53) : 2 = М 30 * (42 – 38) = Р 75 : (450 : 90) = О 40 * (68 : 34) = Я	(62 + 38) : 5 = Т 20 * (51 – 49) = И 65 : (350 : 70) = Г 30 * (48 : 24) = Е

13	60	15	50	60	20	120	40	80
Г	Е	О	М	Е	Т	Р	И	Я

http://linda6035.ucoz.ru/

Геометрия – наука, занимающаяся изучением геометрических фигур

Планиметрия

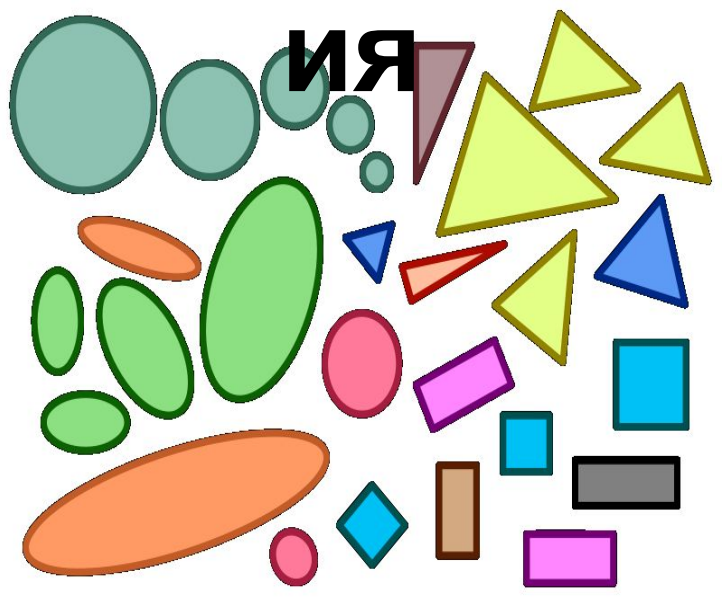

Стереометрия

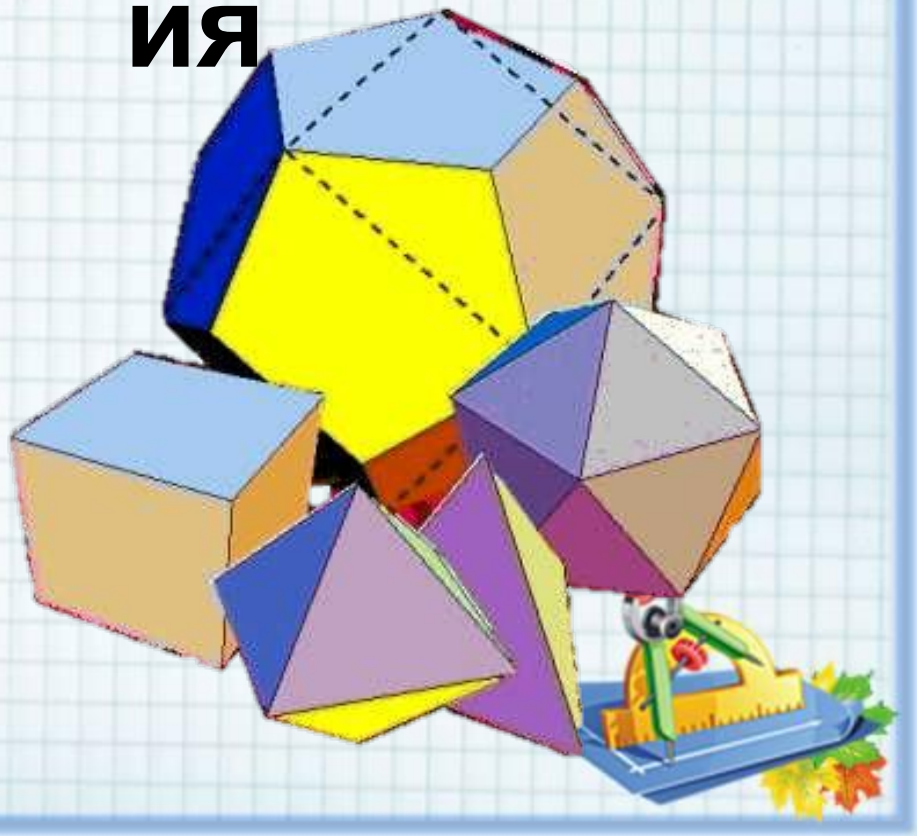

http://linda6035.ucoz.ru/

Точка. Прямая. Луч. Отрезок.

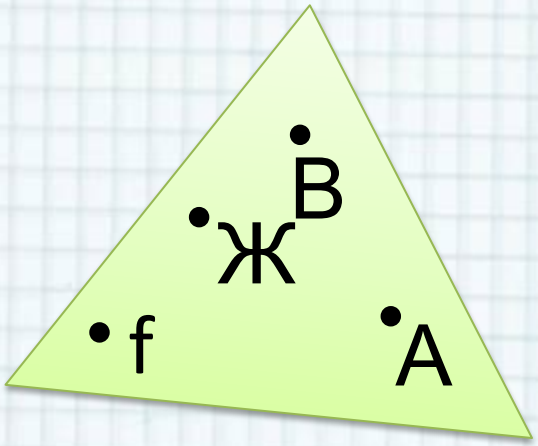

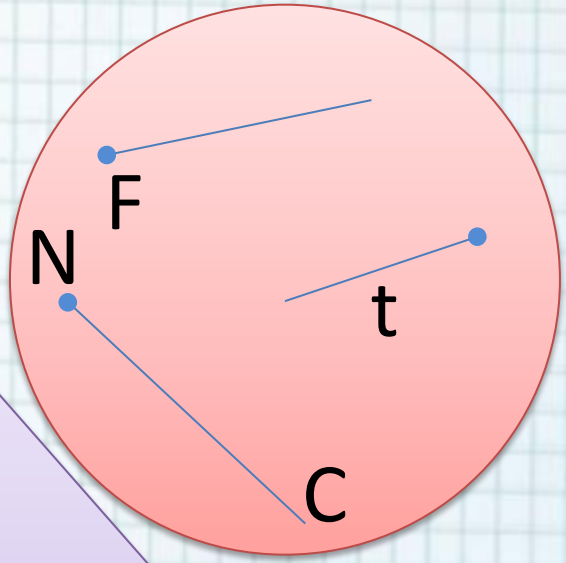

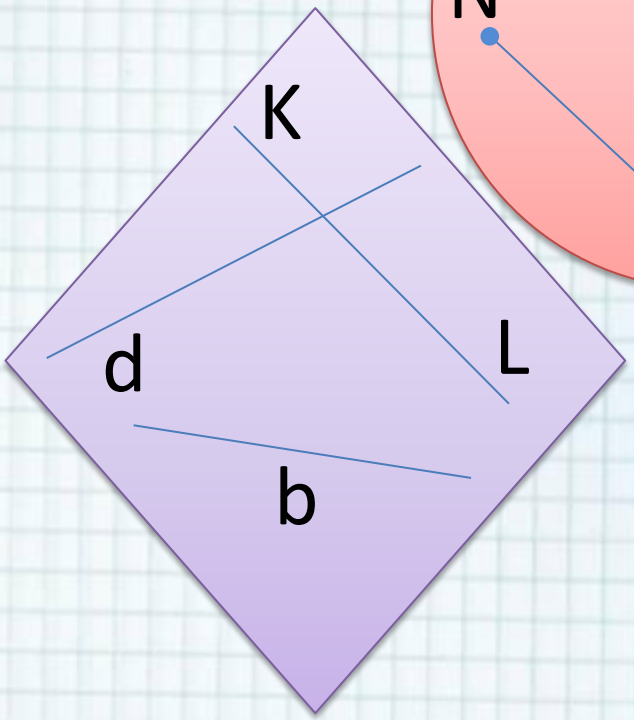

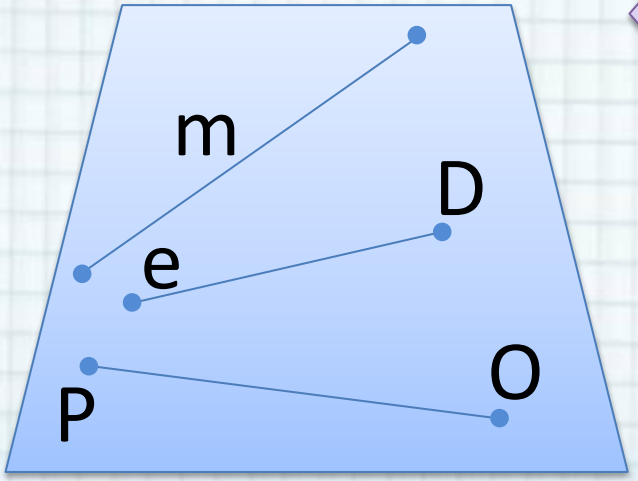

http://linda6035.ucoz.ru/

СРАВНЕНИЕ

http://linda6035.ucoz.ru/

Тема урока:

Сравнение отрезков. Длина отрезка.

http://linda6035.ucoz.ru/

Равные отрезки отмечают одинаковым количеством черточек:

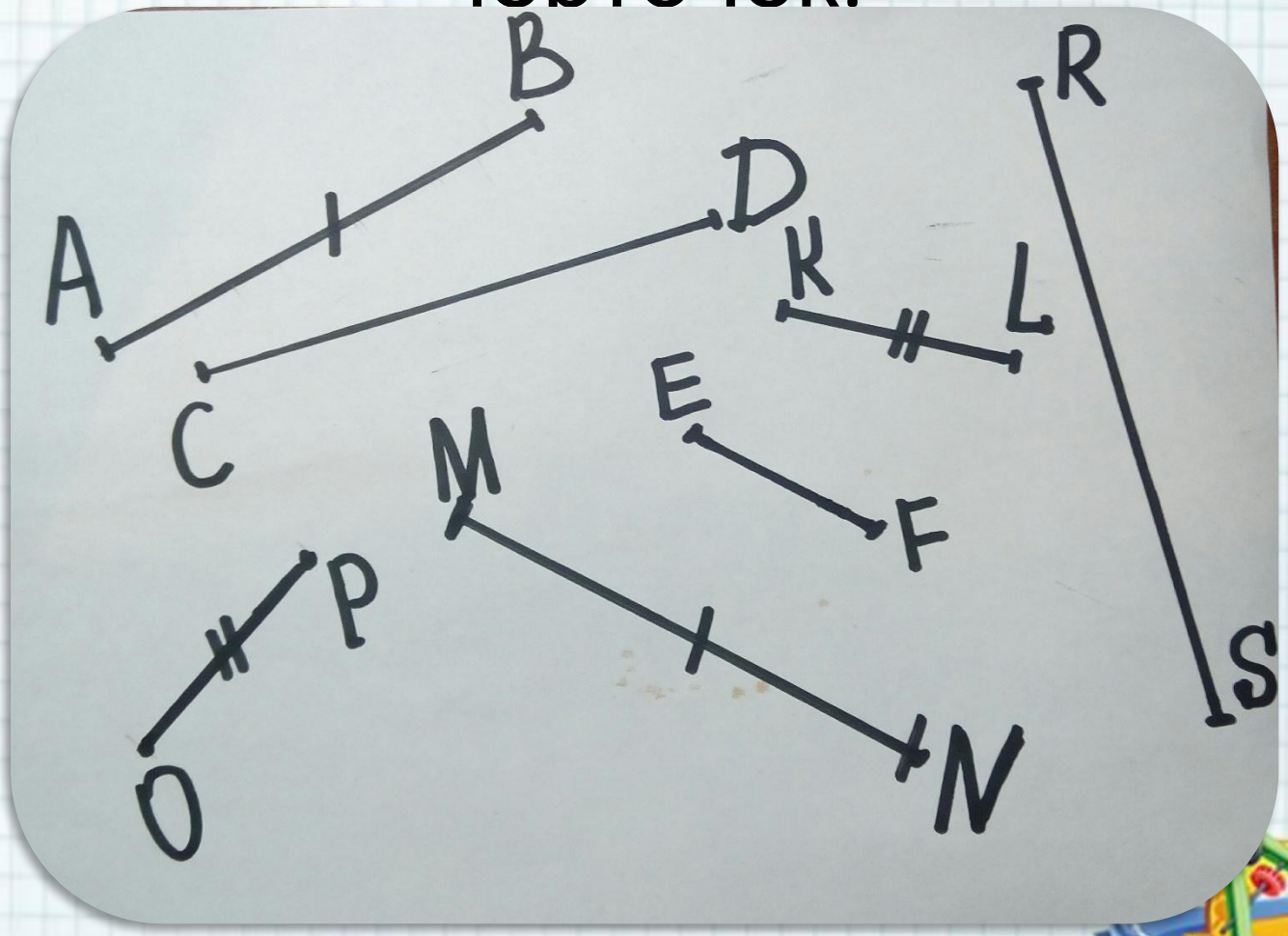

http://linda6035.ucoz.ru/

Единицы измерения длины

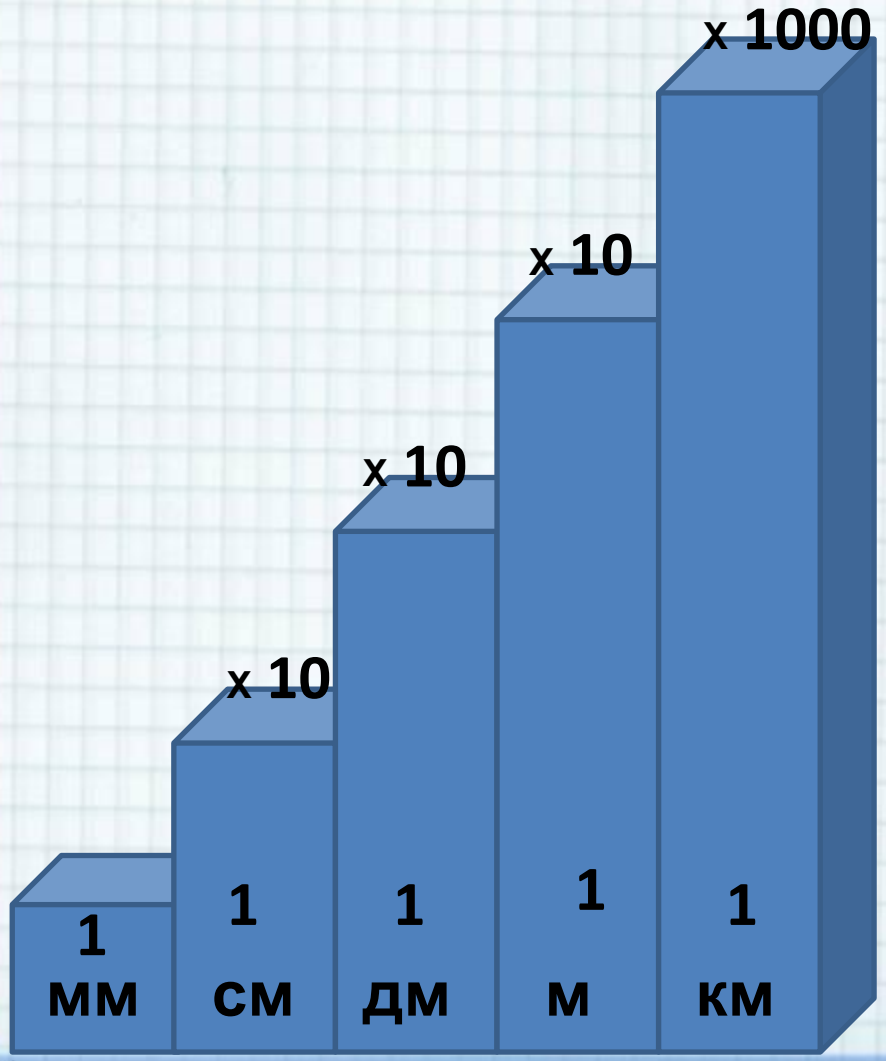

1 см = 10 мм

1 дм =10 см

1 м = 10 дм

1 км = 1000 м

http://linda6035.ucoz.ru/

Старинные меры длины

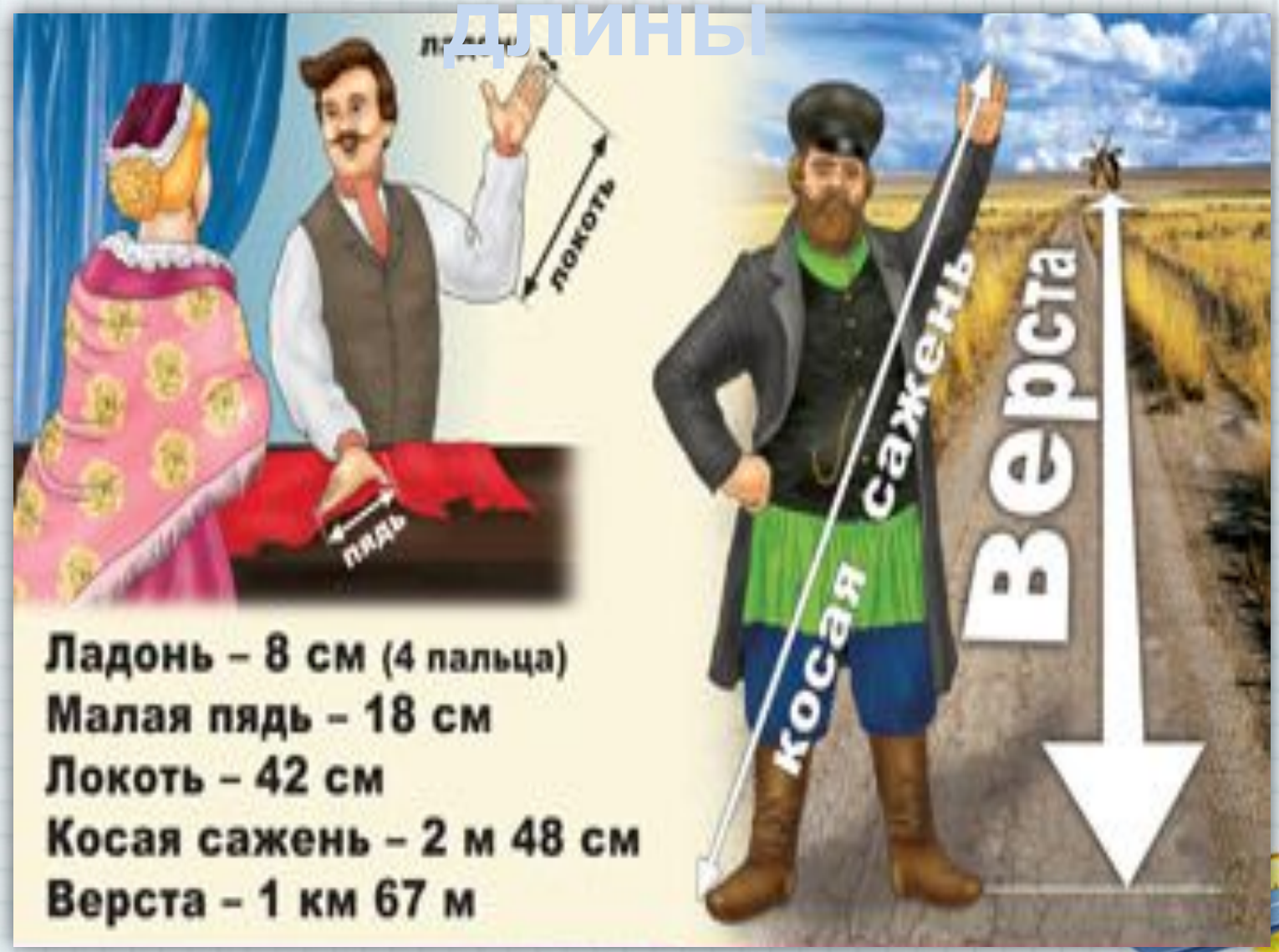

Ладонь – 8 см (4 пальца)
Малая пядь – 18 см
Локоть – 42 см
Косая сажень – 2 м 48 см
Верста – 1 км 67 м

http://linda6035.ucoz.ru/

Домашнее задание

- ✔ Придумать сказку про отрезки, которая начинается словами: «Жили-были два отрезка разной длины…»;
- ✔ № 88, № 91(а, г)

http://linda6035.ucoz.ru/

Оцени себя

Интересно?

Пригодится ли в жизни?

Уро к

Познавательно?

Мое участие

Легко?

http://linda6035.ucoz.ru/