ПРЯМОЙ УГОЛ

Автор: Шаплова Л.И., учитель начальных классов,

МБОУ «СОШ №52» г.Кургана

http://aida.ucoz.ru

Раздели на 2 группы

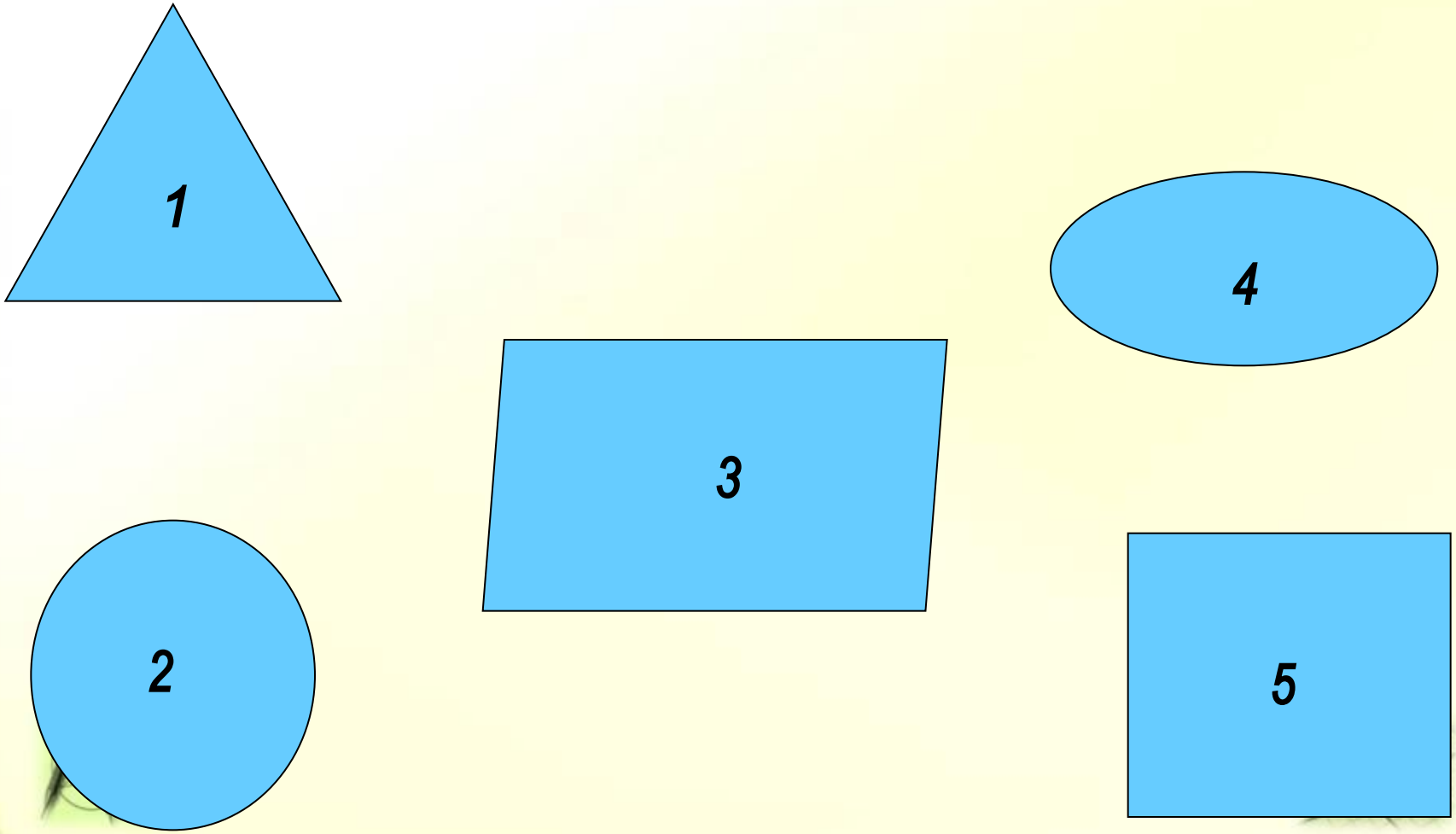

http://aida.ucoz.ru

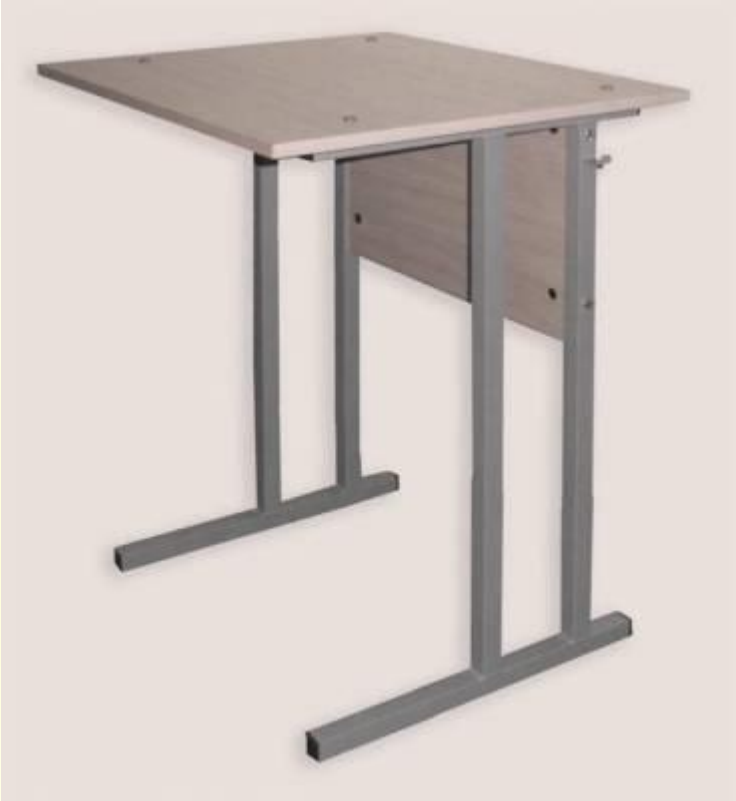

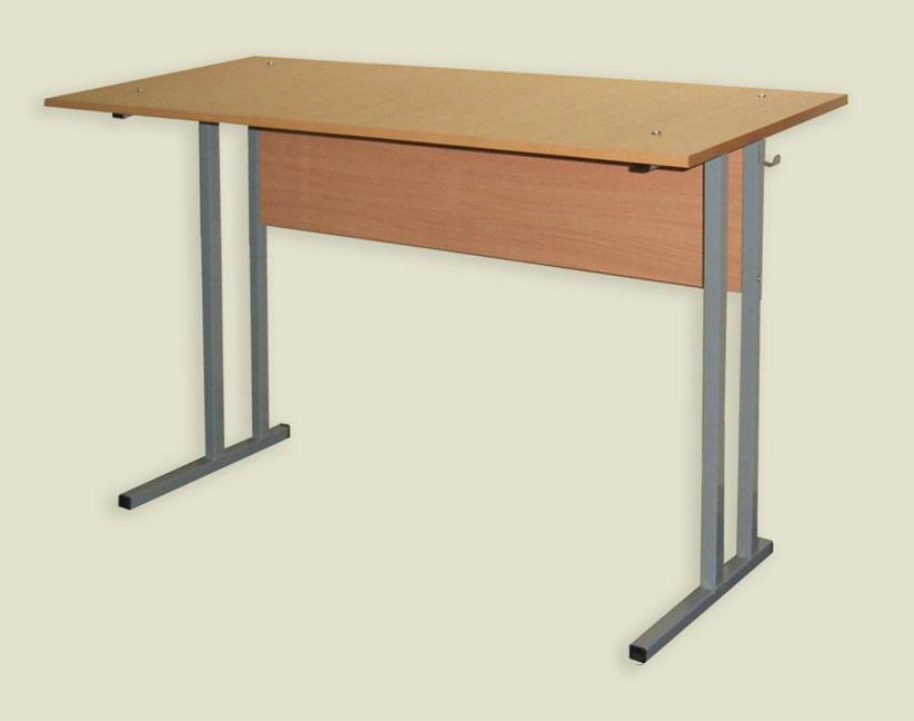

http://aida.ucoz.ru

http://aida.ucoz.ru

http://aida.ucoz.ru

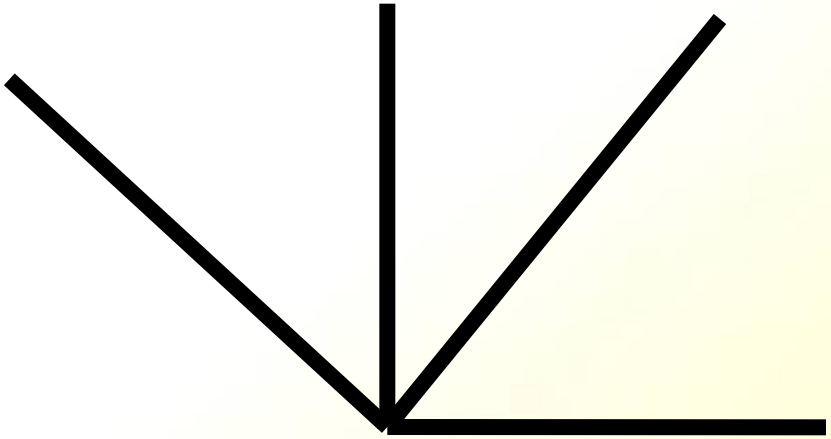

ТҮРӨЙҮҮГӨЛ

http://aida.ucoz.ru

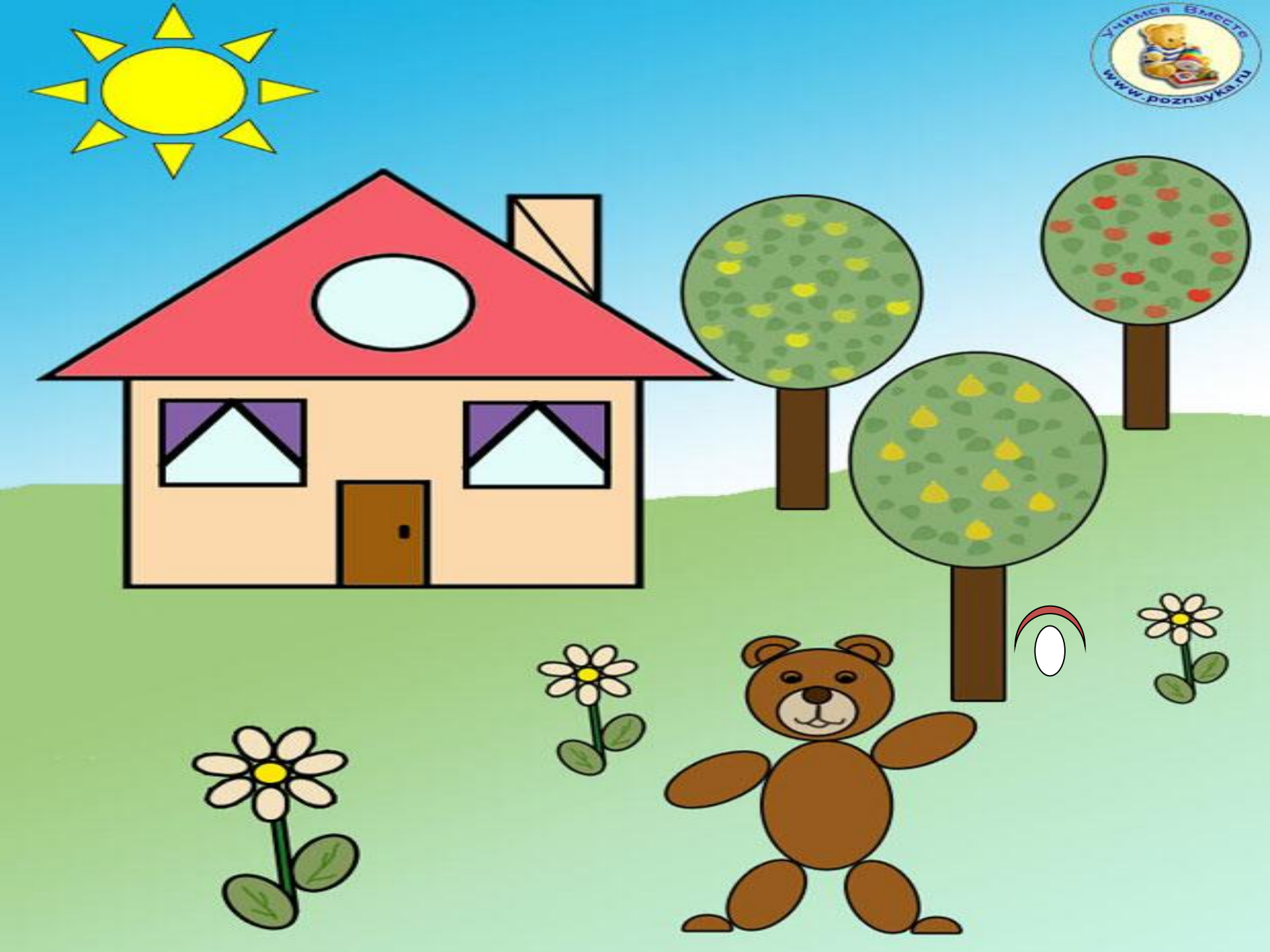
Учимся Вместе
www.poznayka.ru

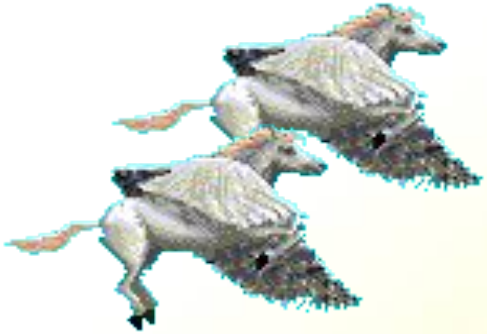

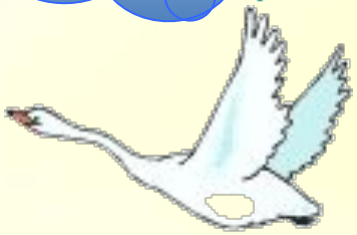

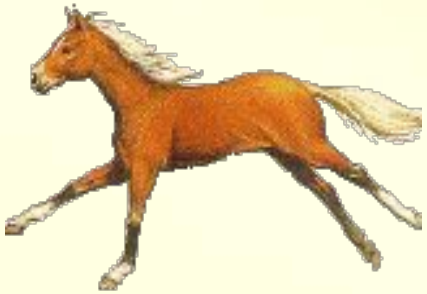

http://aida.ucoz.ru

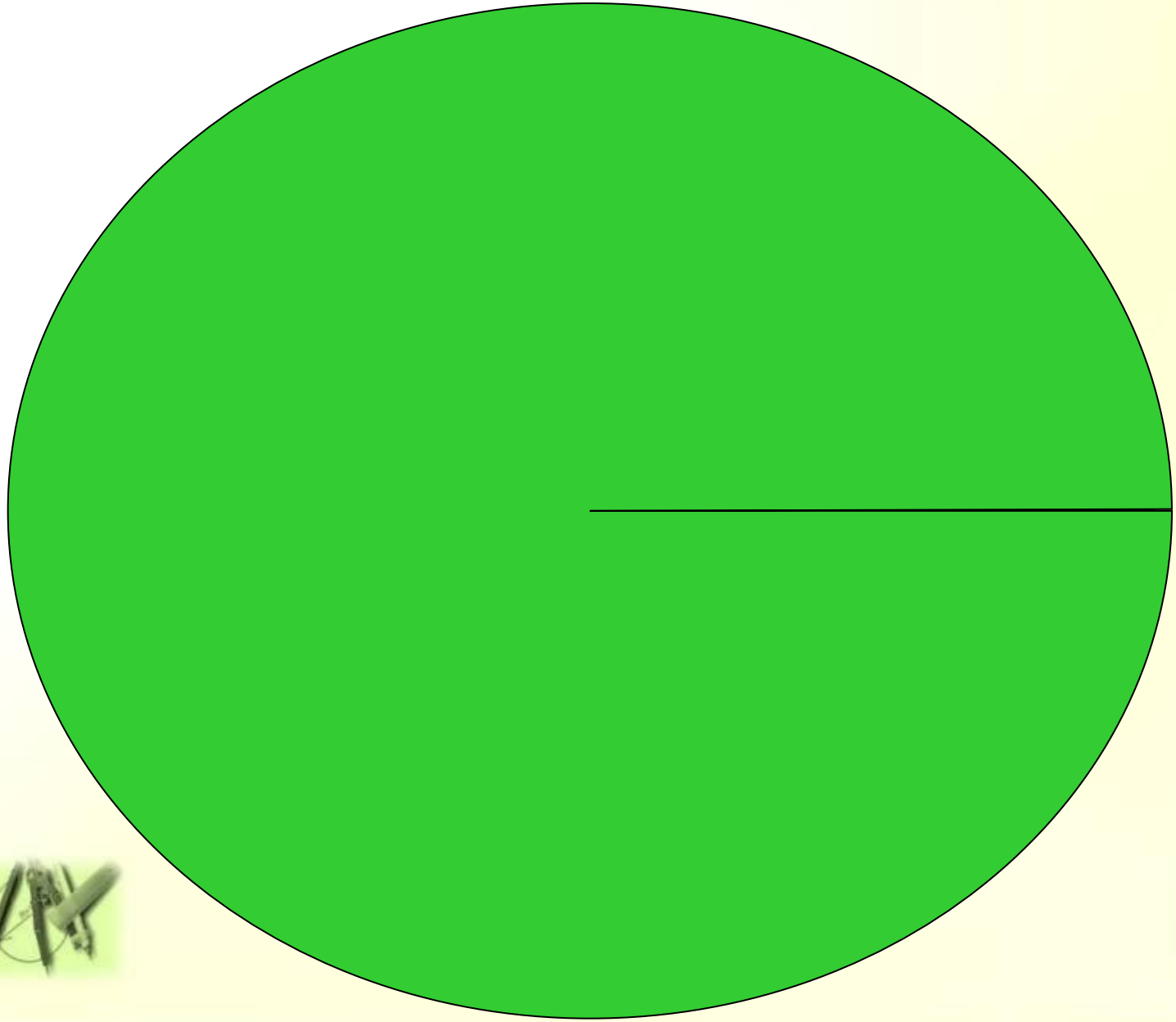

http://aida.ucoz.ru

Найди прямые углы.

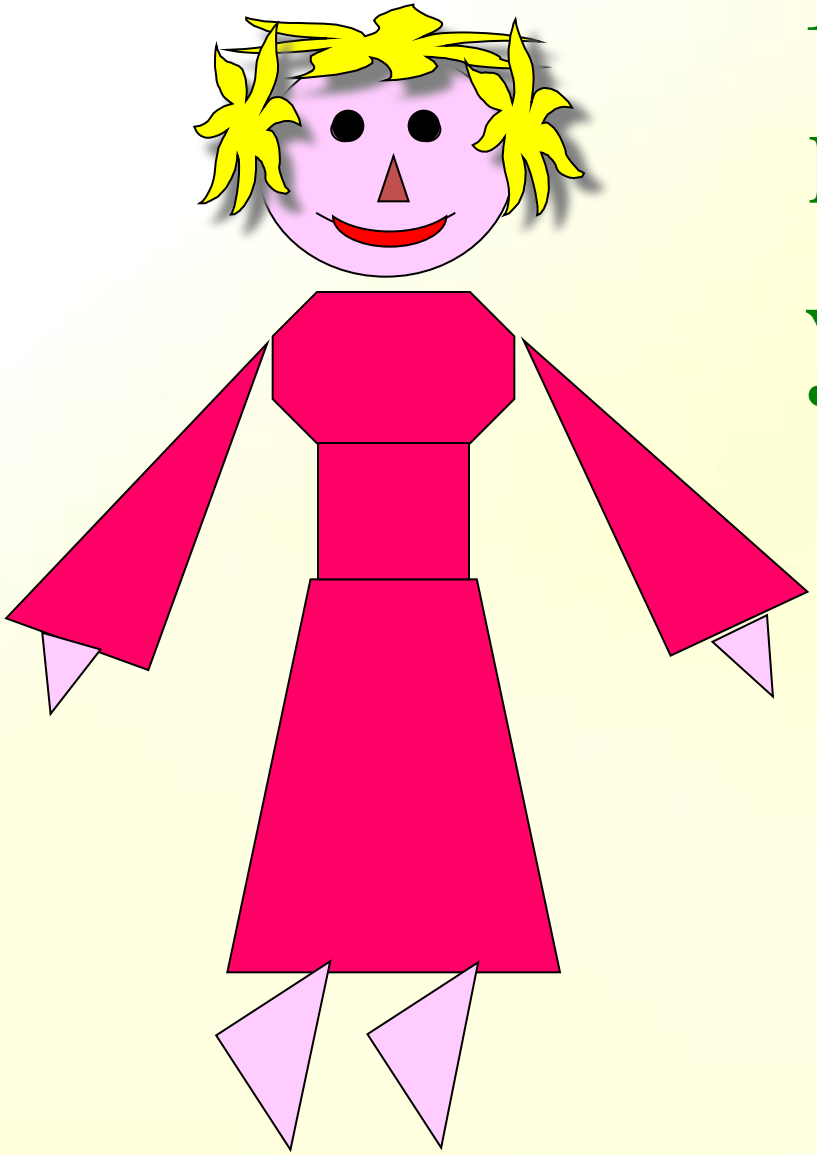

http://aida.ucoz.ru

Найди прямые углы.

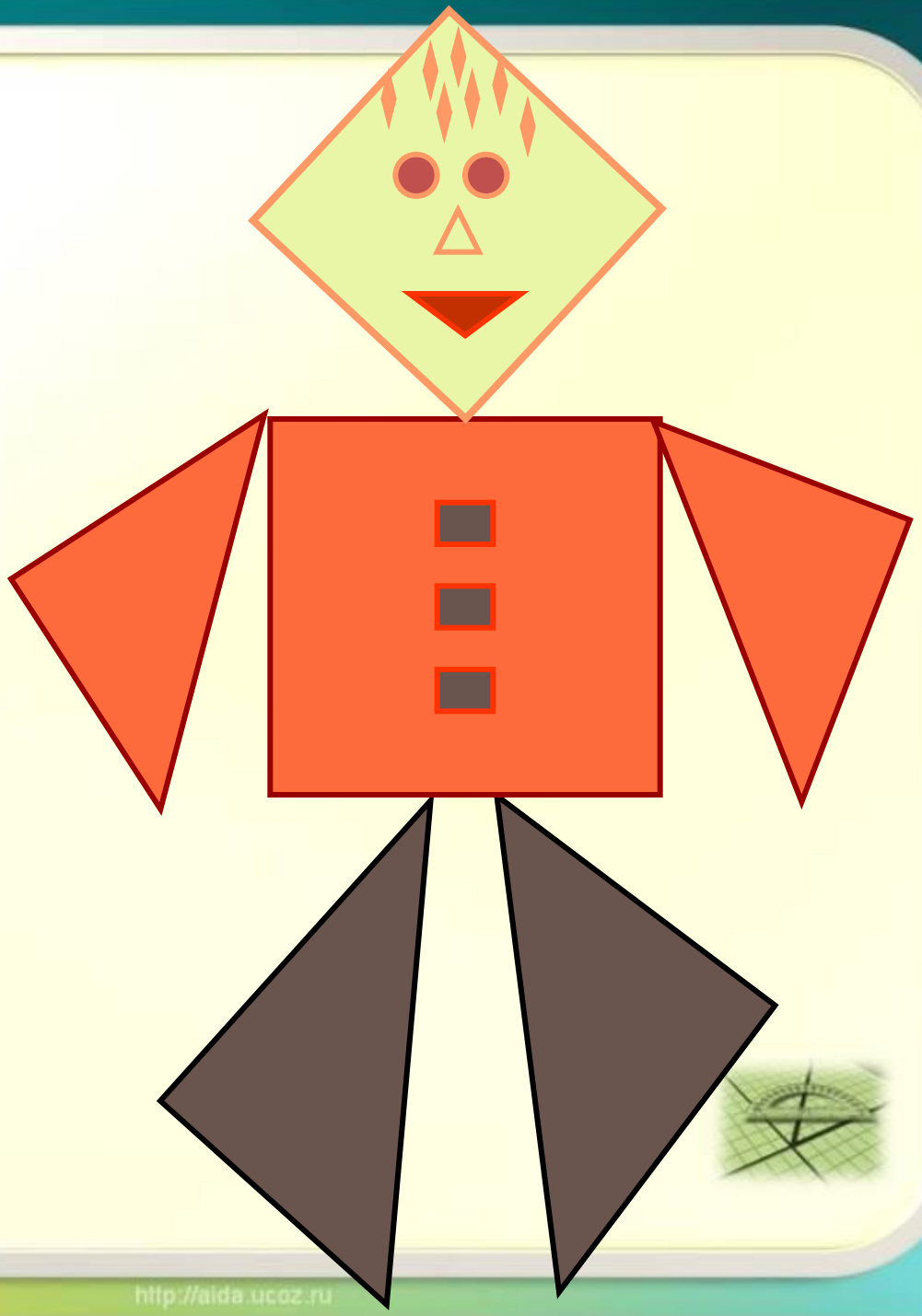

http://aida.ucoz.ru

Коромысло

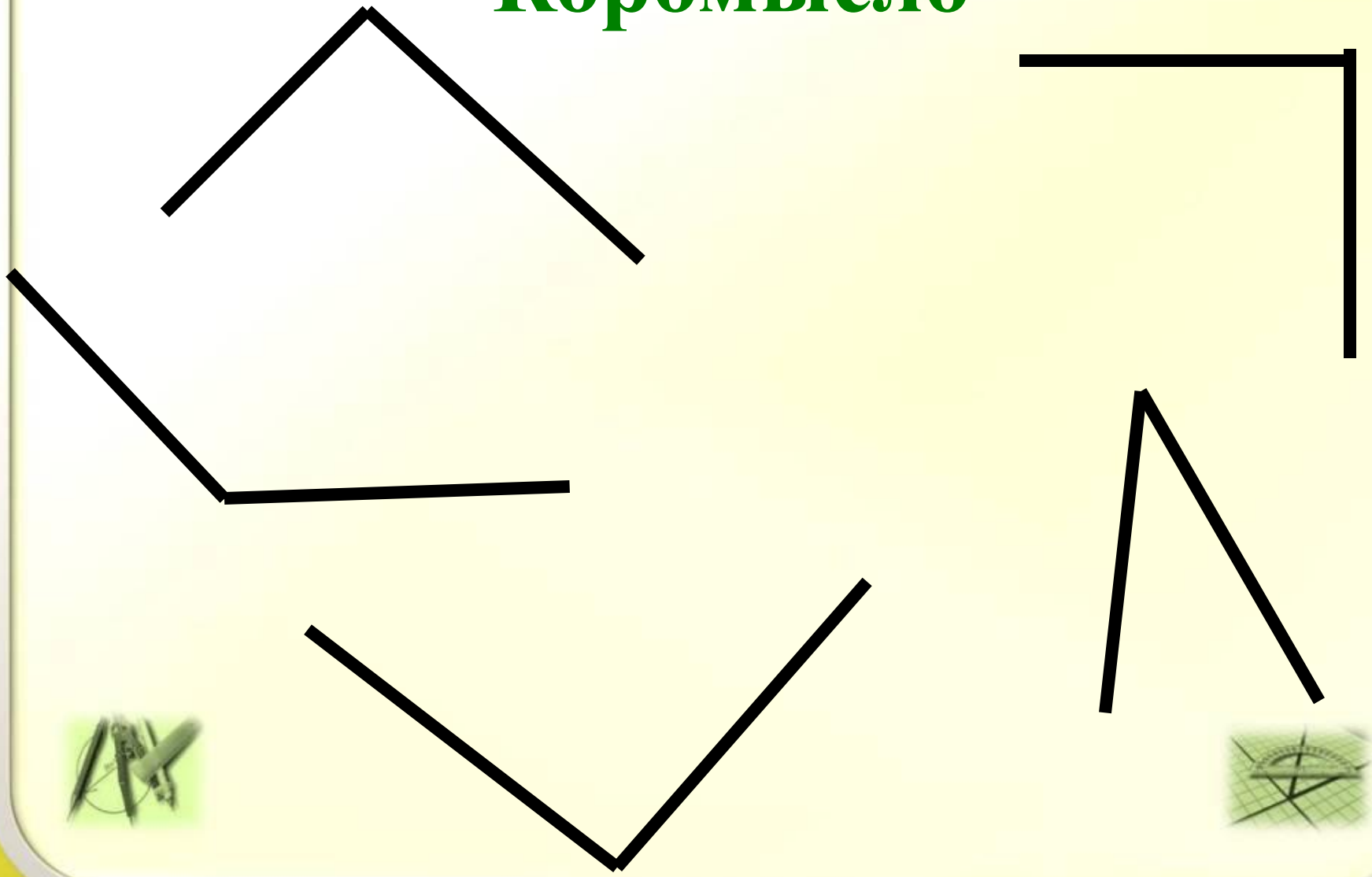

http://aida.ucoz.ru

Работа с диском

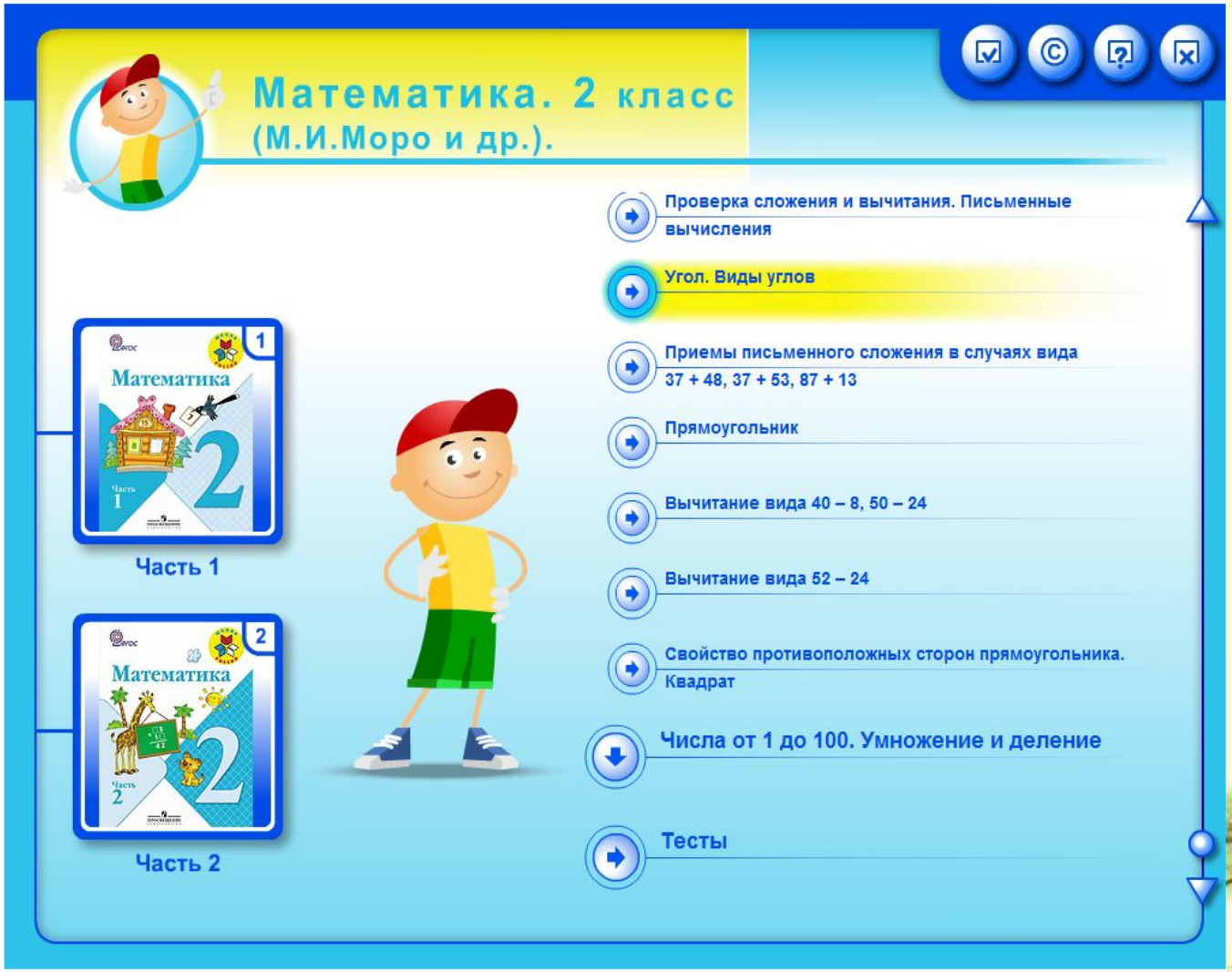

http://aida.ucoz.ru

Домашнее задание

!!!

Нарисуй картину из геометрических фигур, определи в ней виды углов.придумай сказку о прямом угле.

!!

Принеси рисунки или картинки предметов где есть прямые углы

!

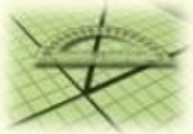

Стр. 35 № 6

http://aida.ucoz.ru

Я на уроке узнал новое и все понял!

Я на уроке узнал новое, но мне было трудно.

Я ничего не узнал на уроке и ничего не понял.

http://aida.ucoz.ru

МОЛОДЦЫ

http://aida.ucoz.ru

Ресурсы

- Житомирский В.Г., Шеврин Л.Н.»Путешествие по стране Геометрии»
- http http: http://aida.ucoz.ru/load/7-1-0-66- http://aida.ucoz.ru/load/7-1-0-66-шаблоны ,фото
- http http: http://images.yandex.ru/search http://images.yandex.ru/search? http://images.yandex.ru/search?p- фото парта
- http http: http://www.poznayka.ru/2006/11/25/uchim_geometricheskie_figury.html -рисунок
- http http: http://olga127.ucoz.ru/load/moi_raboti/matematika/priamoy_ugol/3-1-0-2 -модель прямого угла
- http://www.docme.ru/doc/37761/galkina-i.a.-e-lektronnye-fizminutki-dlya-glaz.-chast._-3 -электронная физминутка

http://aida.ucoz.ru