Подготовка к ВПР по математике.
4 класс

$$\begin{array}{r} 6 \\ \cdot\, 15 \end{array}$$

90

48: (5 + 3) +14

20

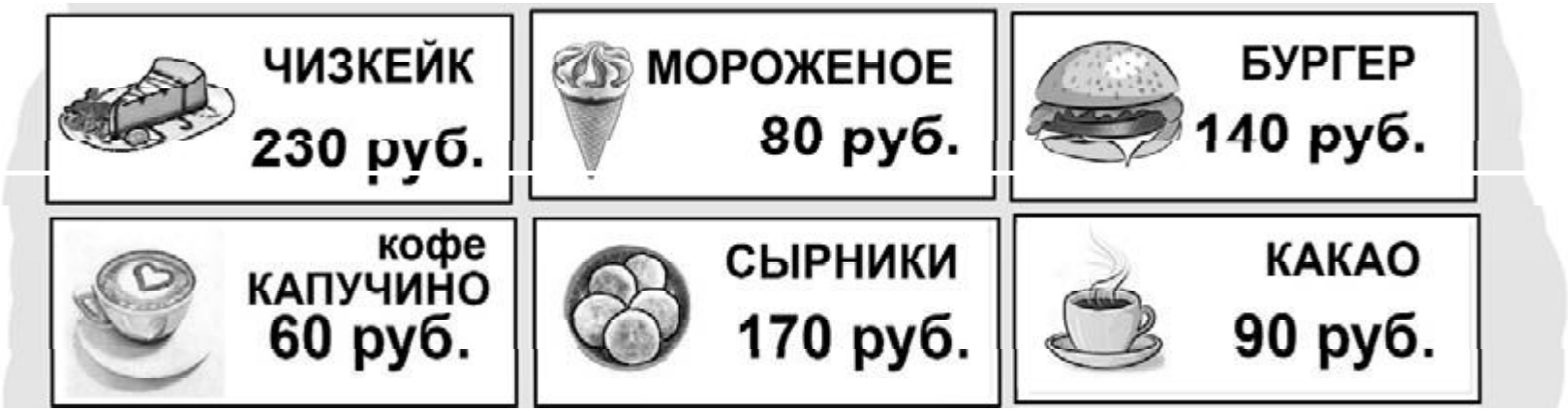

Вера выбрала мороженое, чизкейк и капучино и отдала продавцу 400 рублей. Сколько рублей сдачи она должна получить? Запиши решение и ответ.

400 - (80+ 230 + 60) = 30 (руб)

Фильм начался в 11 часов 40 минут и закончился в 13 часов 5 минут. Сколько времени продолжался фильм?

1 ч 25 мин

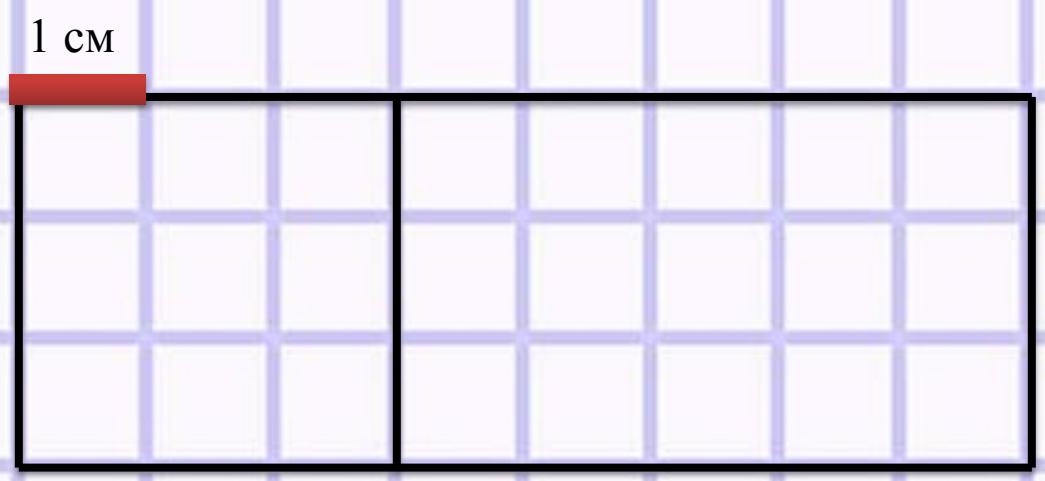

На клеточном поле со стороной клетки 1 см изображён прямоугольник.

1) Найди периметр этого прямоугольника.

2) Проведи на рисунке прямую линию, которая разделит этот прямоугольник на квадрат и прямоугольник.

Детёныши	2014	2015	2016
львята	2	3	0
тигрята	4	2	6
котята пантеры	0	6	3
волчата	1	2	4

1) Сколько котят пантеры родилось в зоопарке в 2015 году?

6

2) Каких детёнышей родилось за последние три года больше всего?

тигрята

$$7 \cdot (149 + 151 \cdot 2)$$

3157

В больших пачках по 500 листов бумаги, а в малых — по 250 листов. За неделю в типографии израсходовали 8000 листов, причём больших пачек израсходовали 9 штук. Сколько израсходовано малых пачек бумаги?

(8000 – 500 * 9) : 250 = 14 (п)

Аня, Боря и Вера бросали баскетбольный мяч в корзину. Каждый сделал 5 бросков. Все попали в корзину разное число раз, а всего оказалось 10 попаданий. Боря попал мячом в корзину больше всех.

1) Сколько раз попал мячом в корзину Боря?

2) Известно, что Вера попала мячом в корзину всего на один раз больше, чем Аня. Сколько раз попала мячом в корзину Аня?

Б 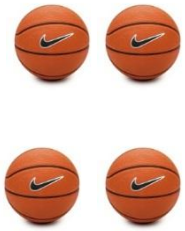

В 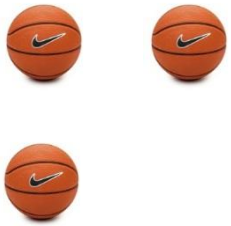

А 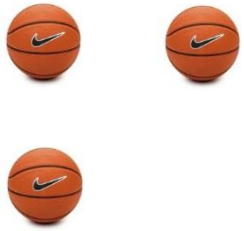

Аня, Боря и Вера бросали баскетбольный мяч в корзину. Каждый сделал 5 бросков. Все попали в корзину разное число раз, а всего оказалось 10 попаданий. Боря попал мячом в корзину больше всех.

1) Сколько раз попал мячом в корзину Боря?

2) Известно, что Вера попала мячом в корзину всего на один раз больше, чем Аня. Сколько раз попала мячом в корзину Аня?

Б 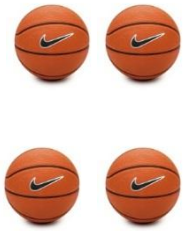

В 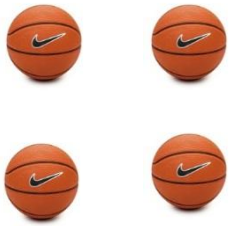

А 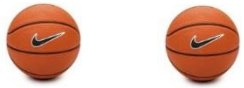

Аня, Боря и Вера бросали баскетбольный мяч в корзину. Каждый сделал 5 бросков. Все попали в корзину разное число раз, а всего оказалось 10 попаданий. Боря попал мячом в корзину больше всех.

1) Сколько раз попал мячом в корзину Боря?

2) Известно, что Вера попала мячом в корзину всего на один раз больше, чем Аня. Сколько раз попала мячом в корзину Аня?

Б 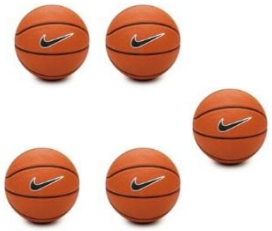

В 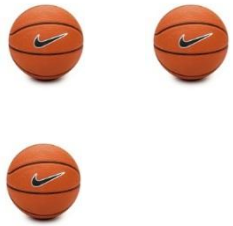

А 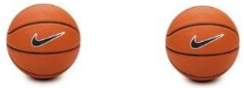

На столбе висела табличка. Верхний винт, державший табличку, выпал,
и табличка перевернулась. Нарисуй, как будет выглядеть перевёрнутая табличка с надписью

ВЯЗЬМА

р.

р.

ВЯЗЬМА

Бабушка решила разделить конфеты между внуками поровну. Она обнаружила, что если бы конфет было на 15 штук больше, то их можно было бы разделить поровну. А если бы конфет было на 9 штук больше, то после деления поровну осталась бы одна лишняя конфета. Сколько у бабушки внуков?

15 – (9 – 1) =7 (внуков)