На сколько больше?

На сколько мень

Урок № 6.

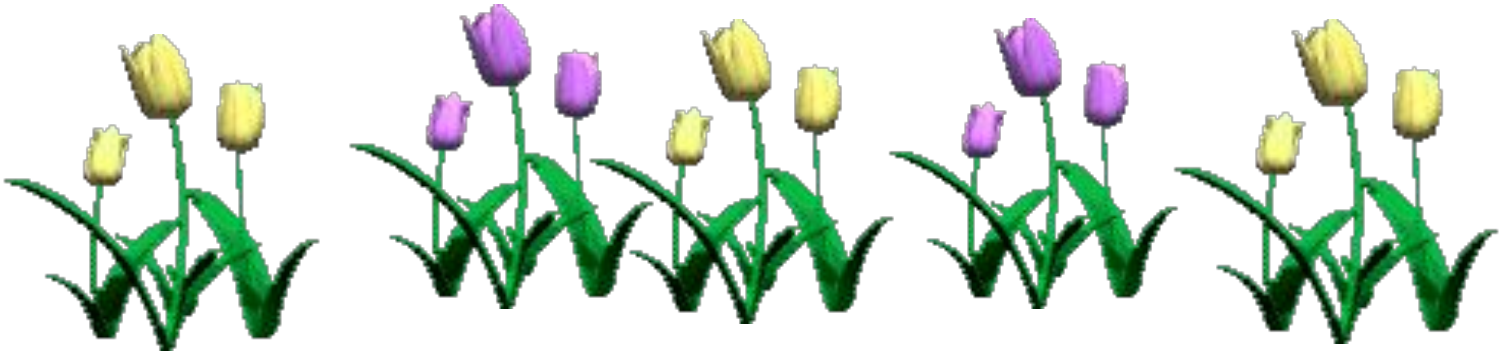

УСТНЫЙ СЧЁТ

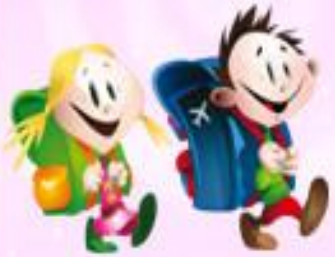

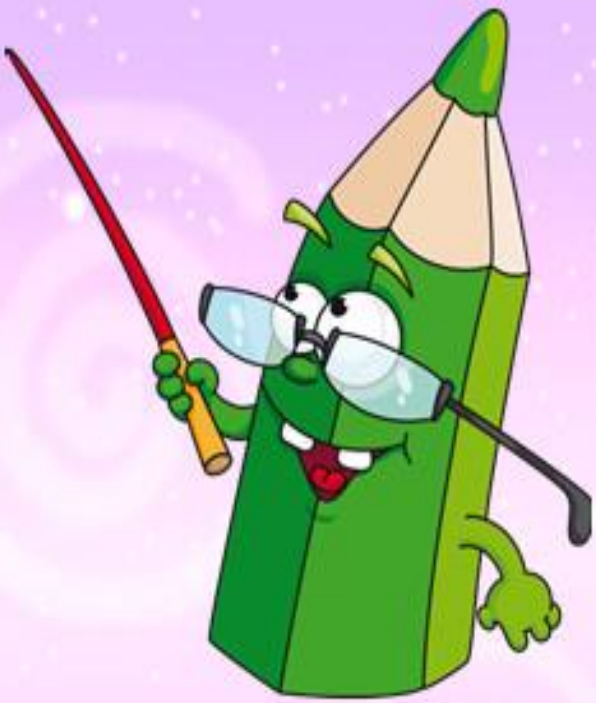

Повторени

Назови предыдущие числа.

3

9

7

Назови последующие числа.

4

6

8

Какое число пропущено?

4 .. 6

7 .. 9

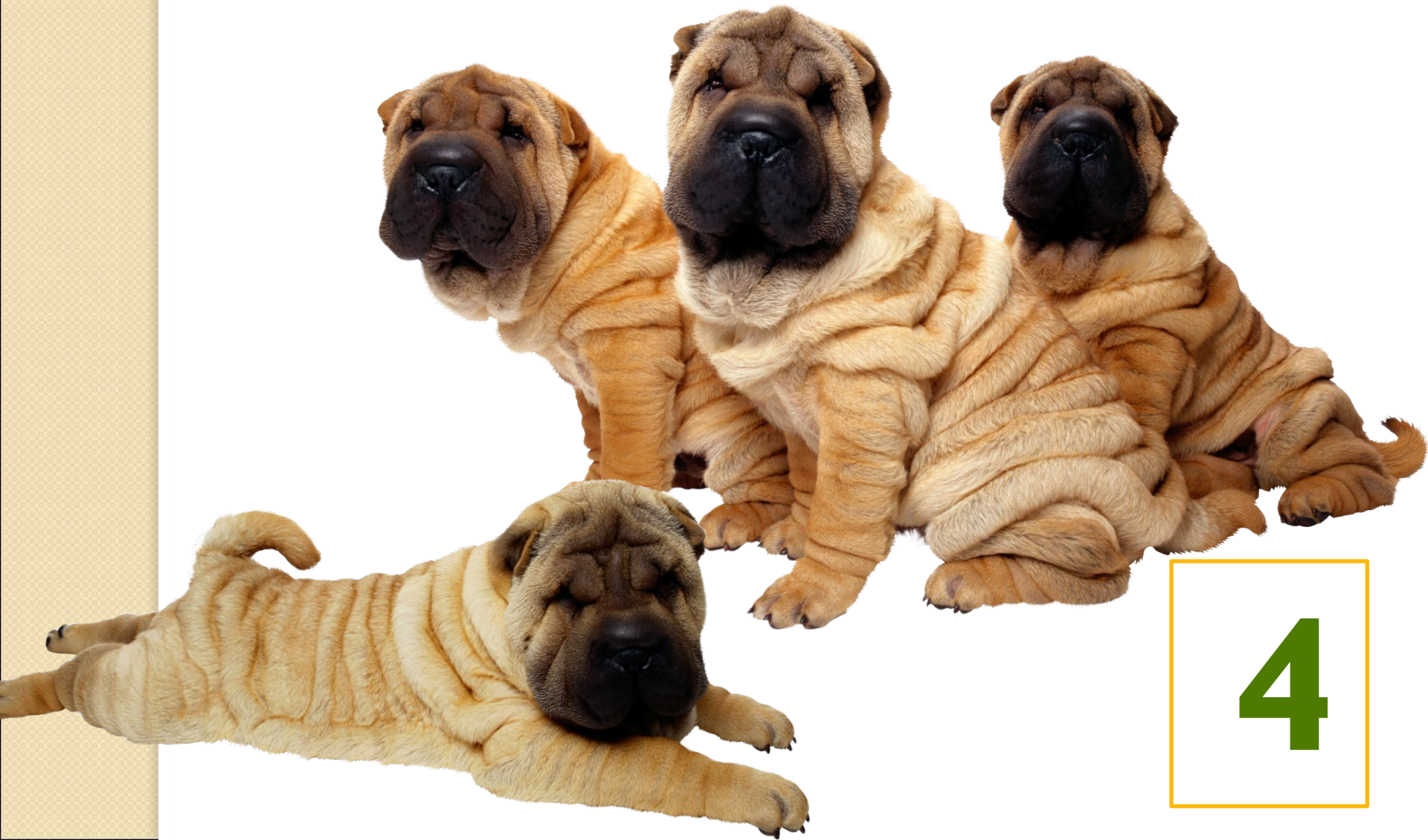

Было _ щенка. Прибежал ещё 1 щенок. Сколько стало всего щенков?

4

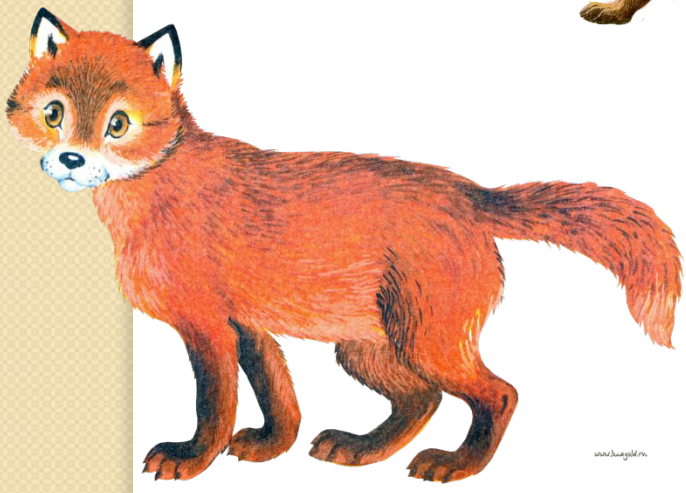

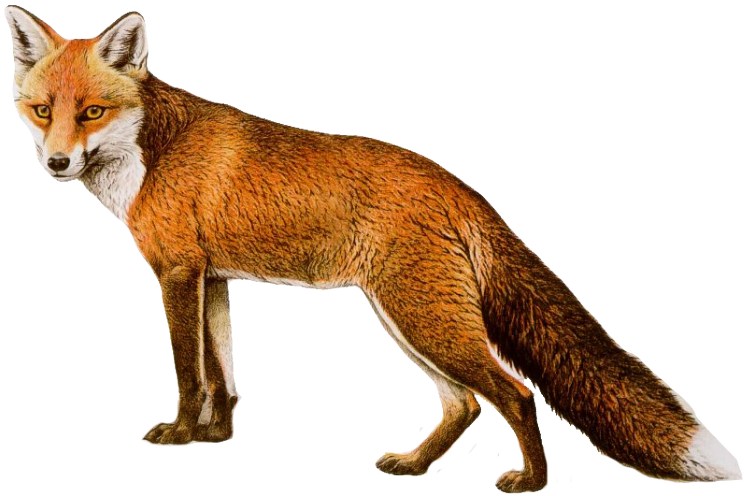

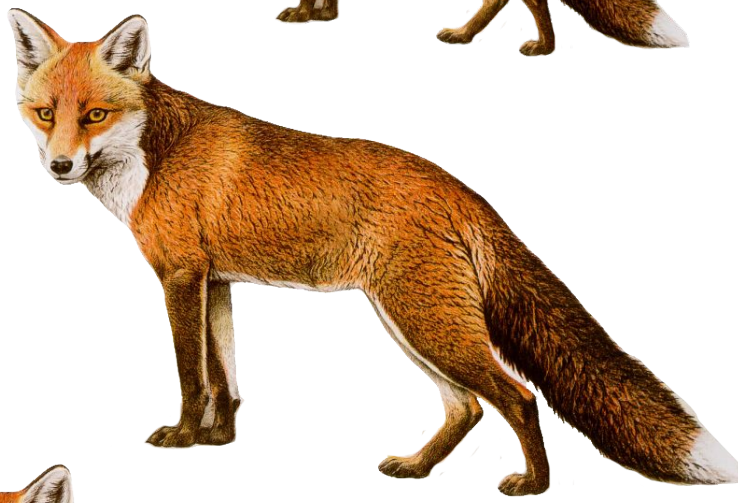

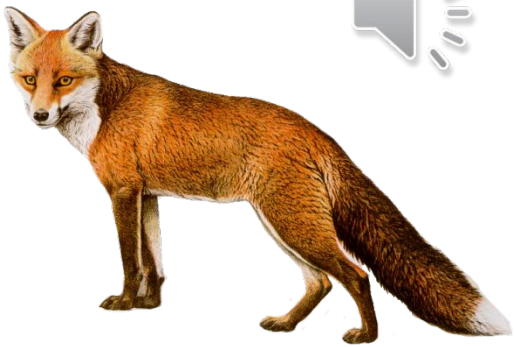

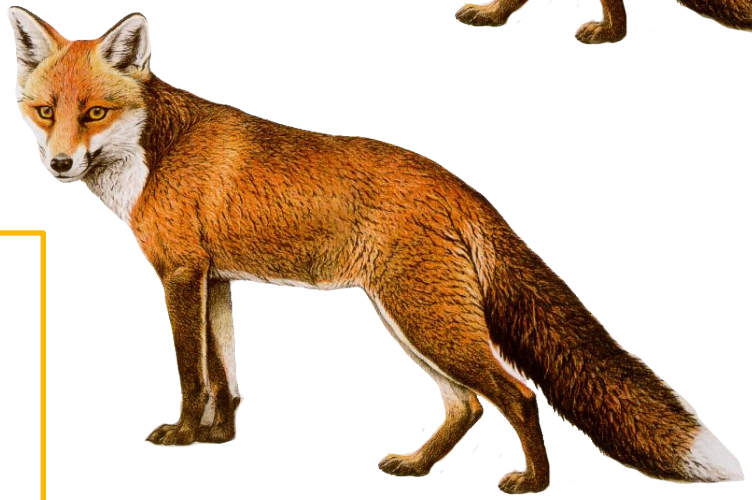

Было _ лисичек. 1 убежала.
Сколько лисичек осталось?

4

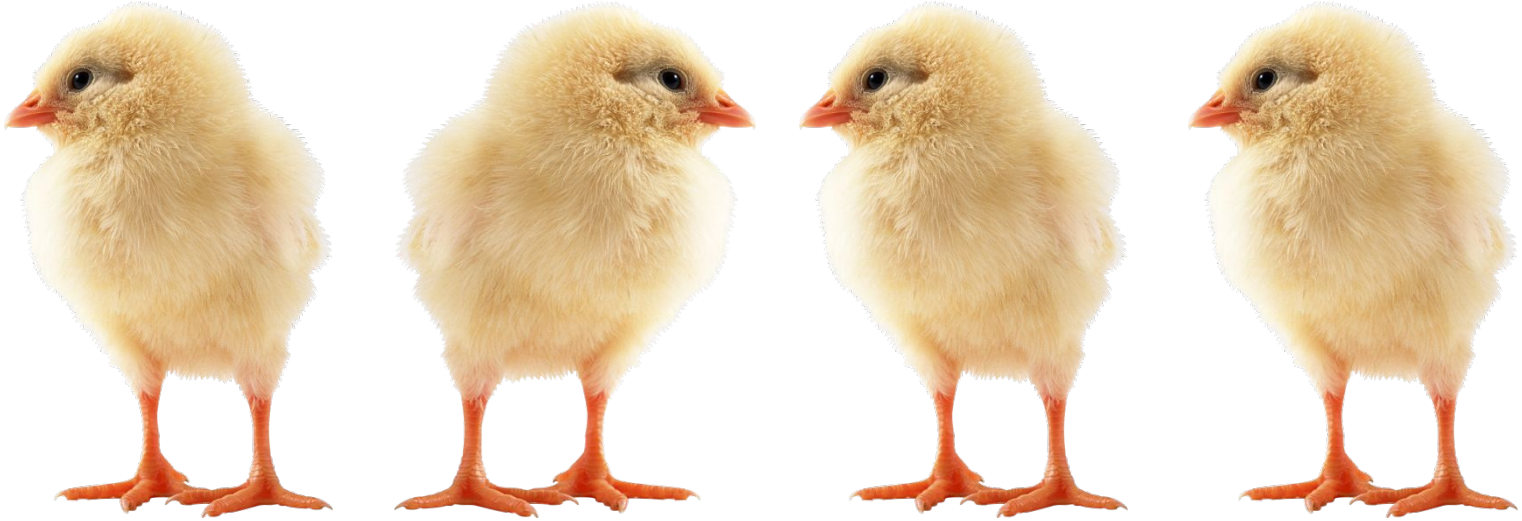

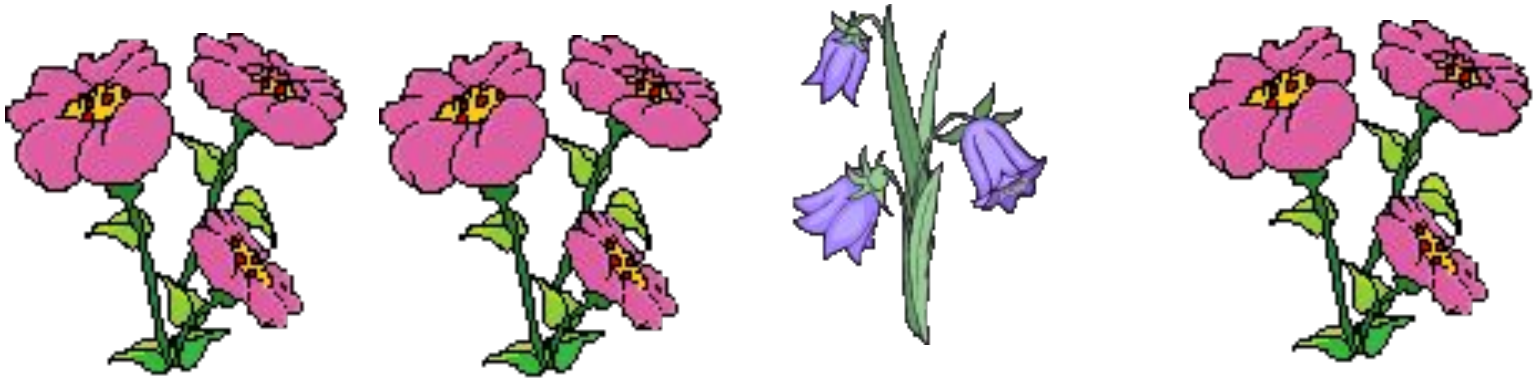

Найди лишний предмет в ряду.

Отгадай ребус

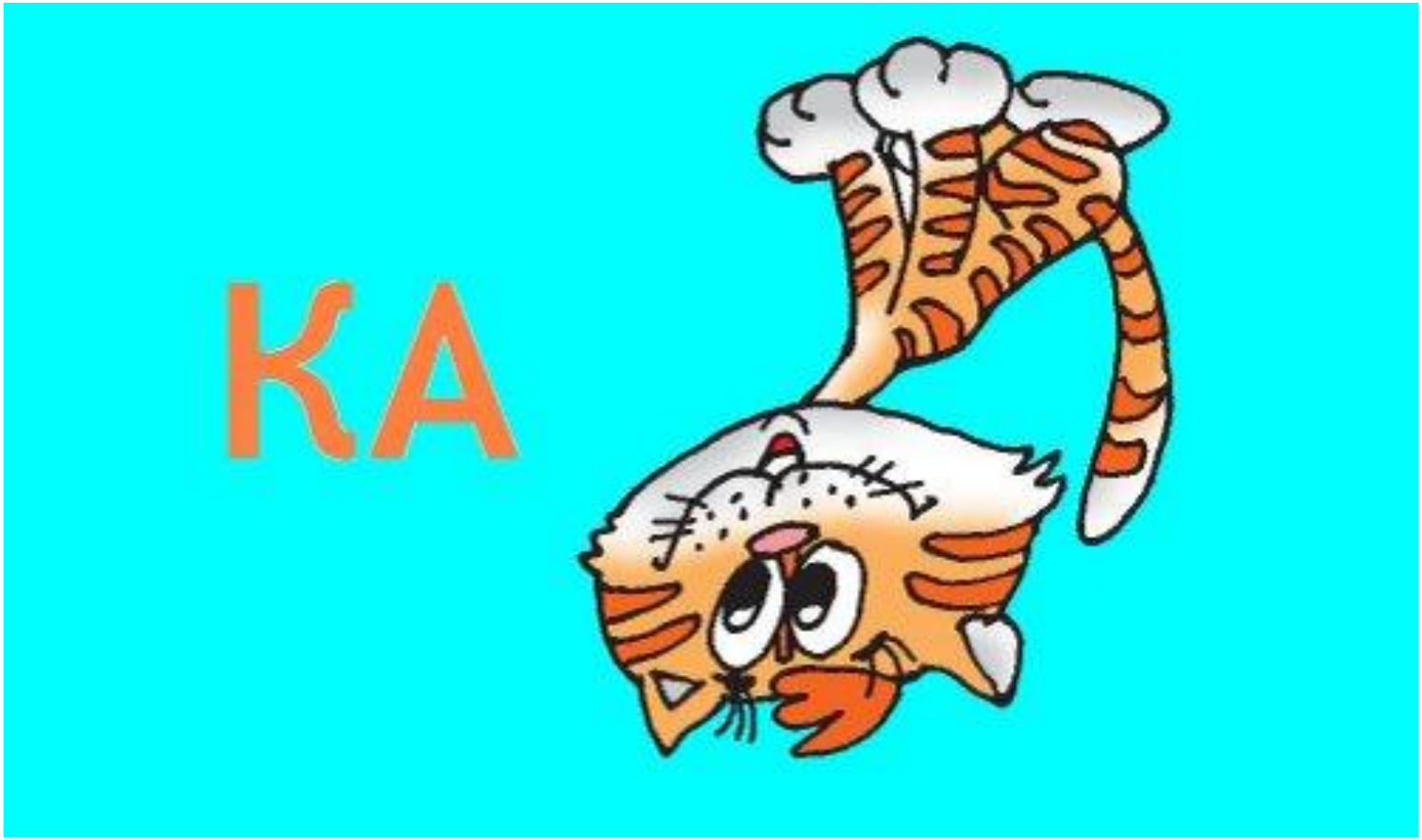

100 ЯНКА

СТОЯН
КА

КАТО

К

НОВЫЙ МАТЕРИАЛ

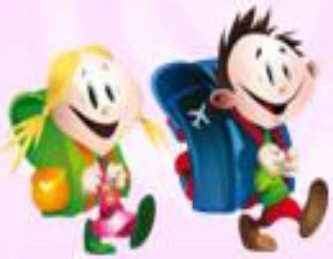

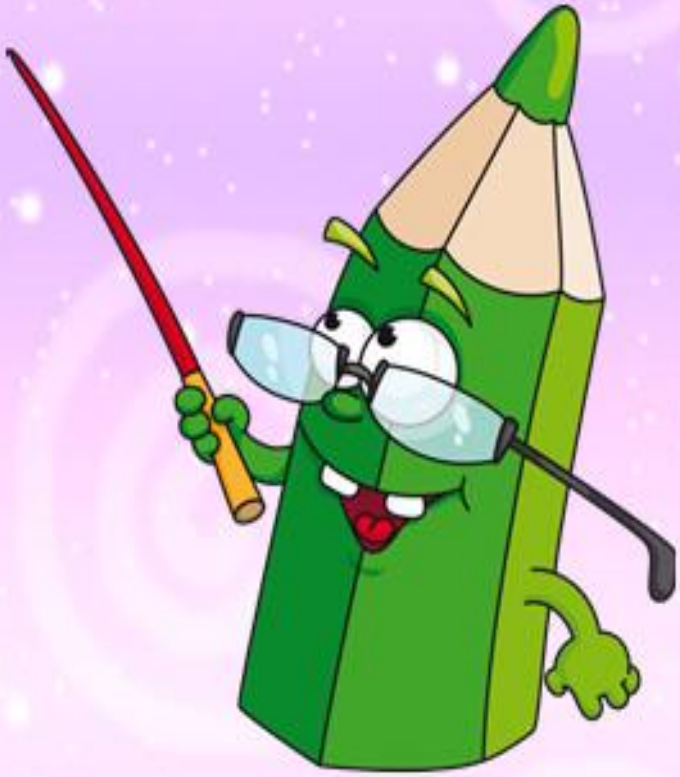

На сколько больше? На сколько меньше?

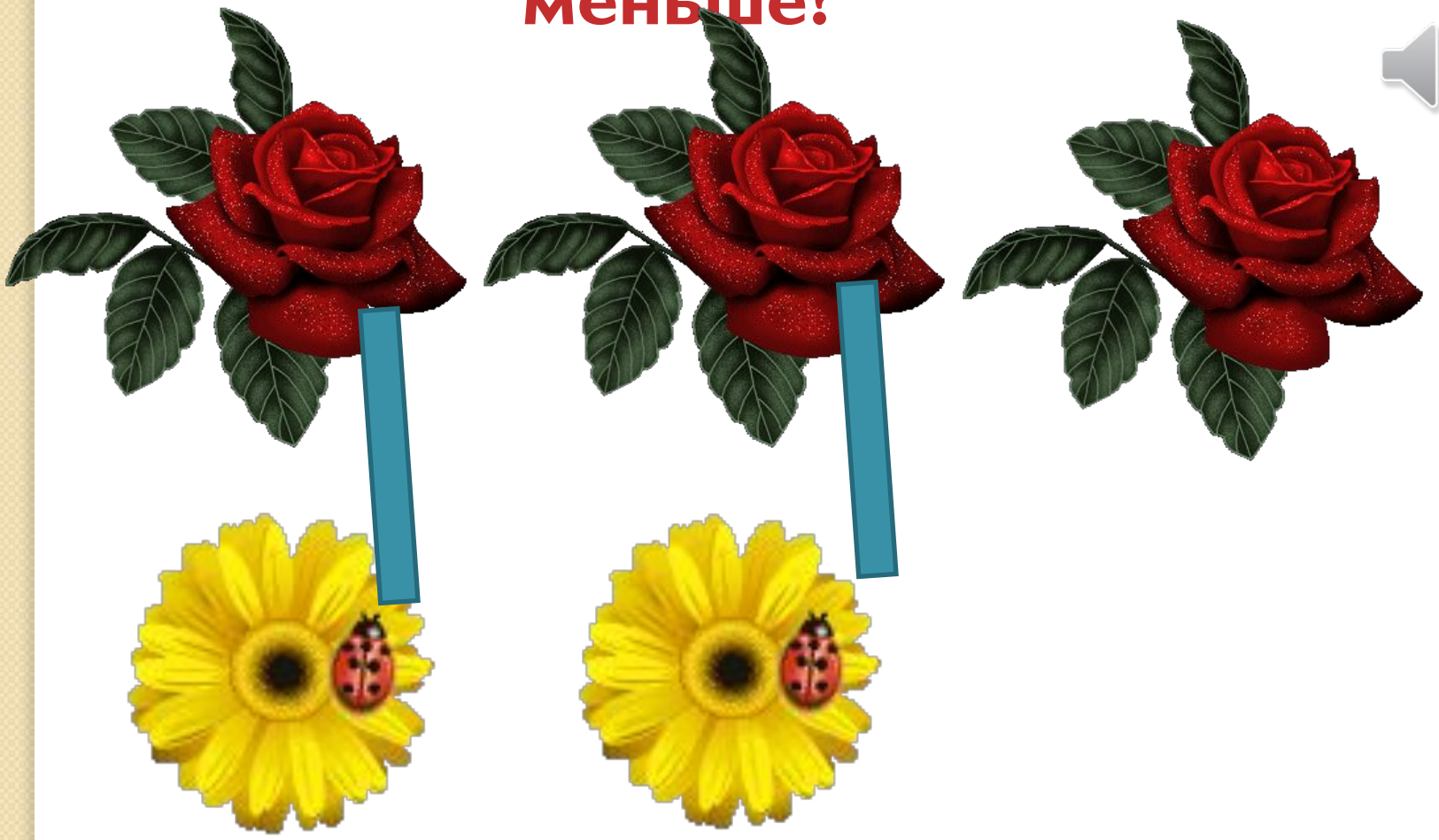

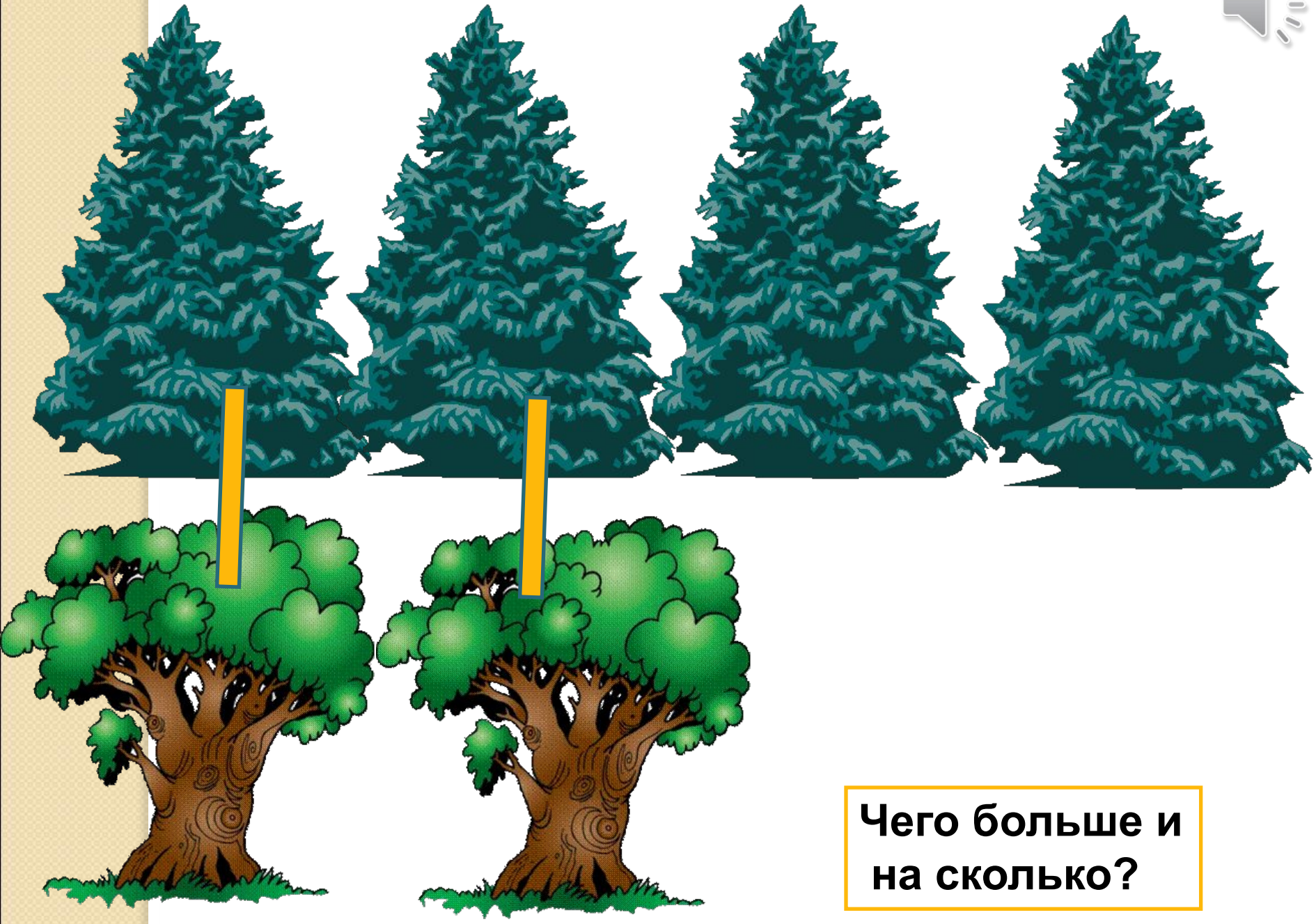

Чего больше и на сколько?

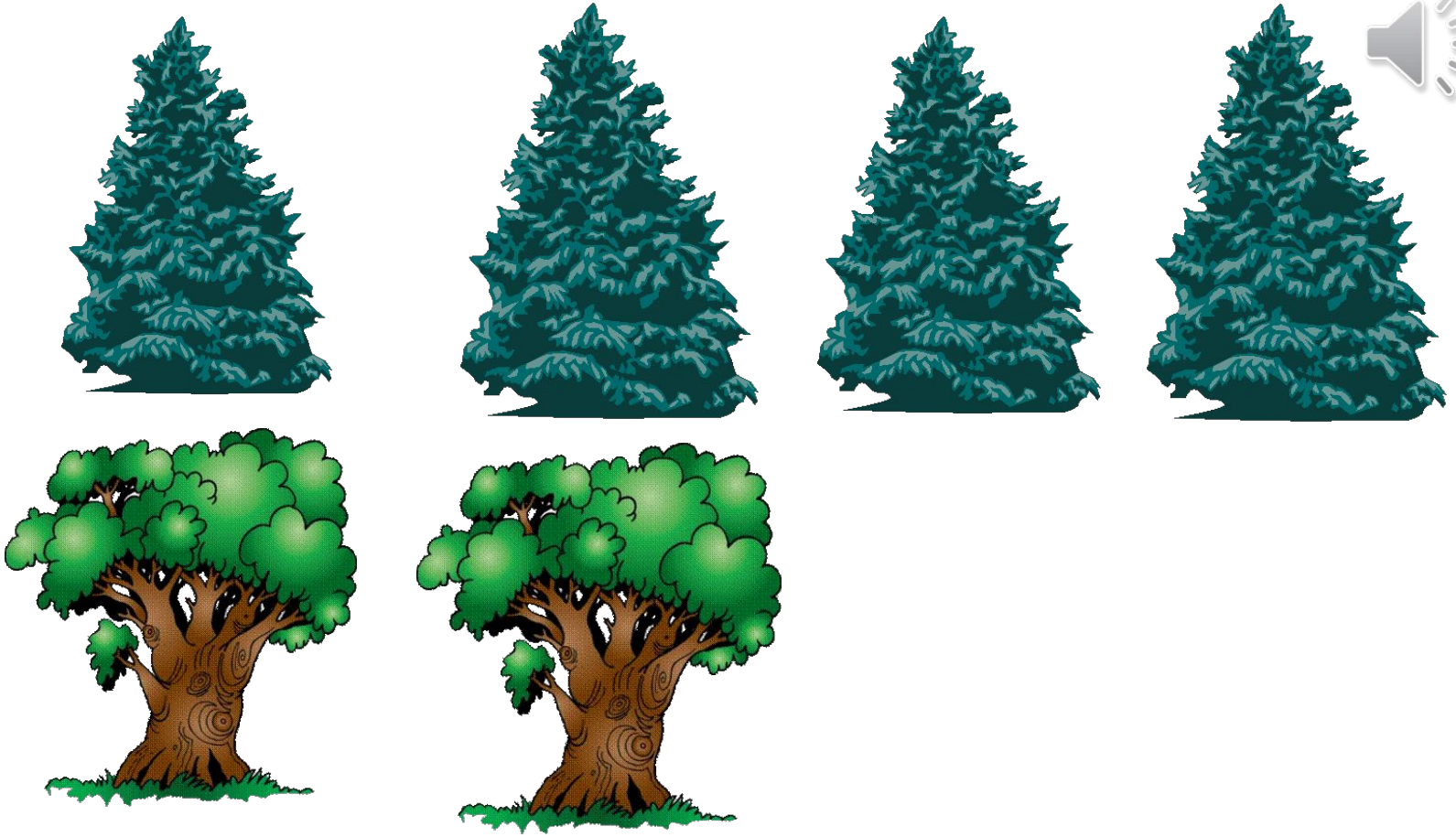

Что надо сделать чтобы их было поровну?

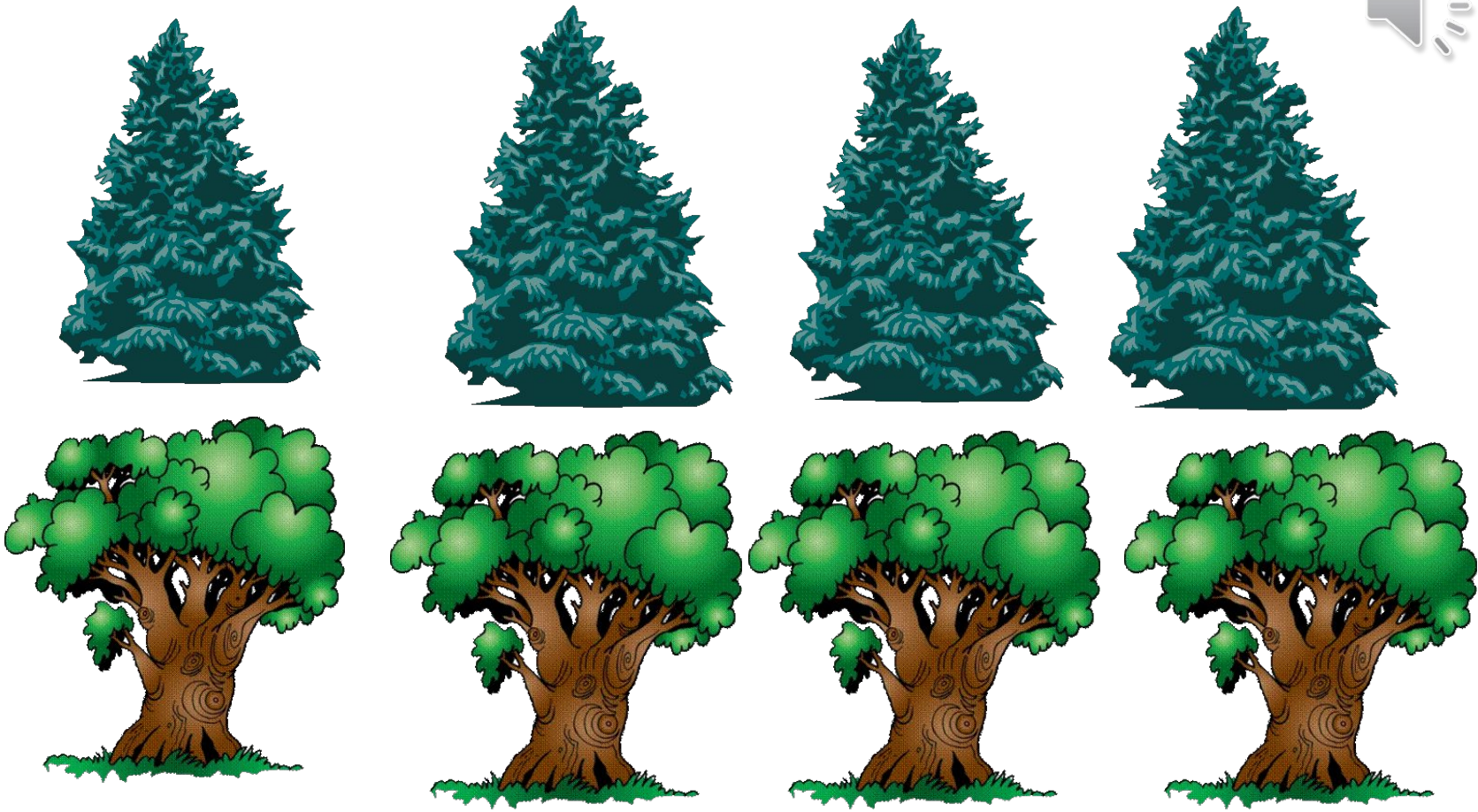

Что надо сделать чтобы их было поровну?

РАБОТА ПО УЧЕБНИКУ

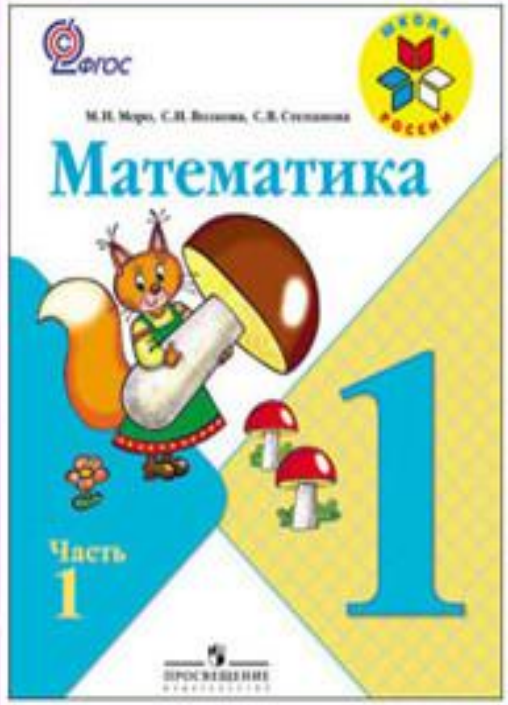

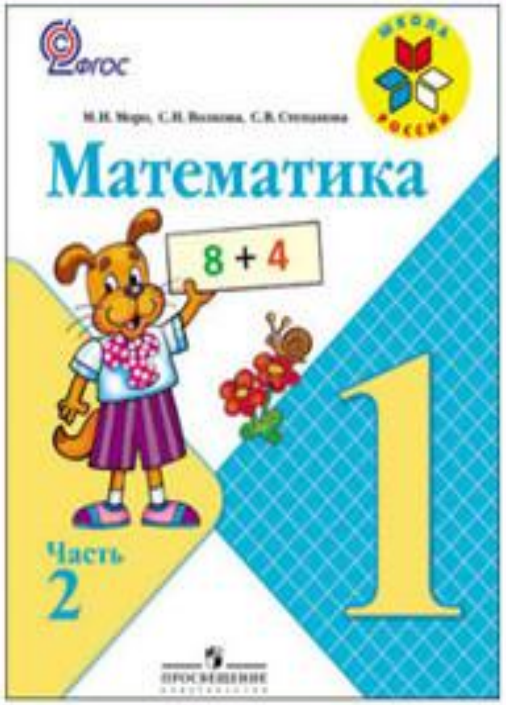

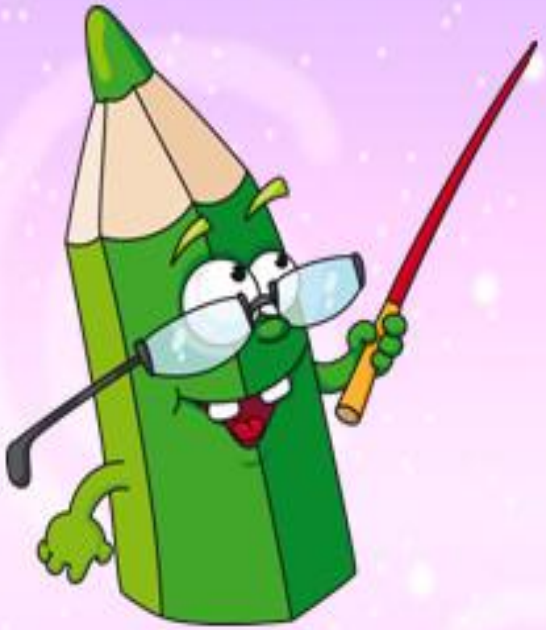

Стр. 12 - 13

На сколько больше? На сколько меньше?

Узнаем, как определить на сколько «... больше, чем ...», «... меньше, чем ...».

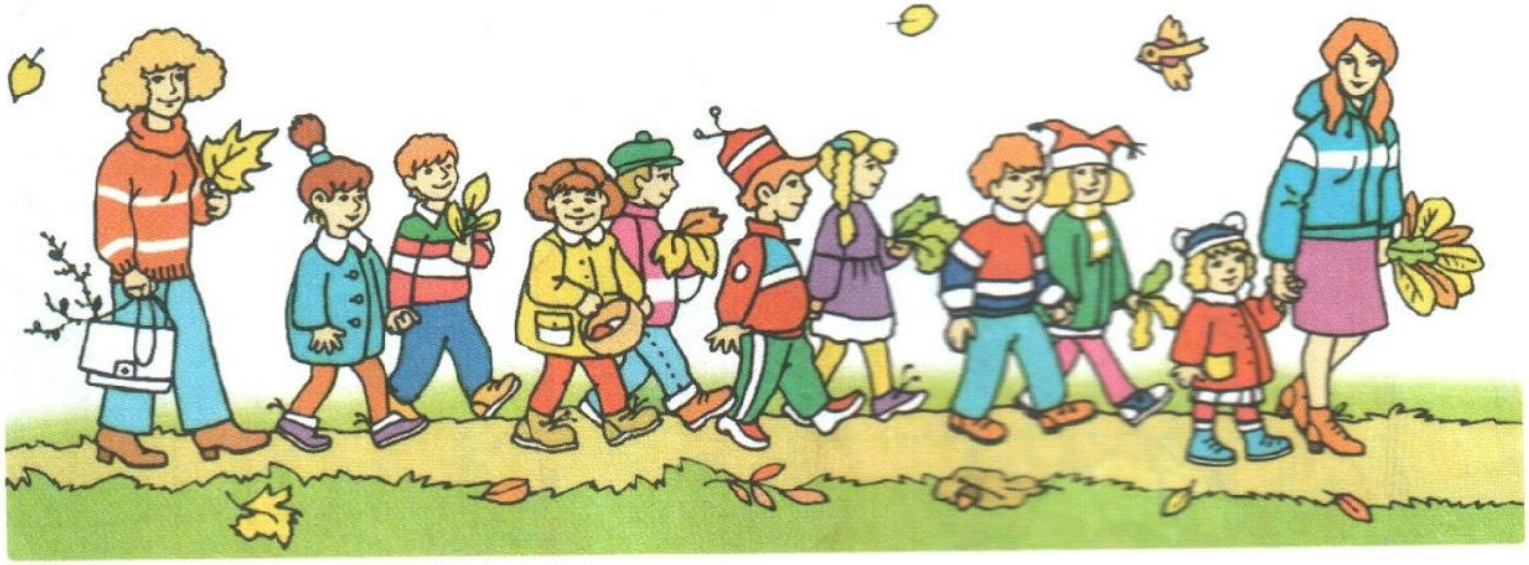

Определи, не считая, кого больше: девочек или мальчиков. На сколько больше?

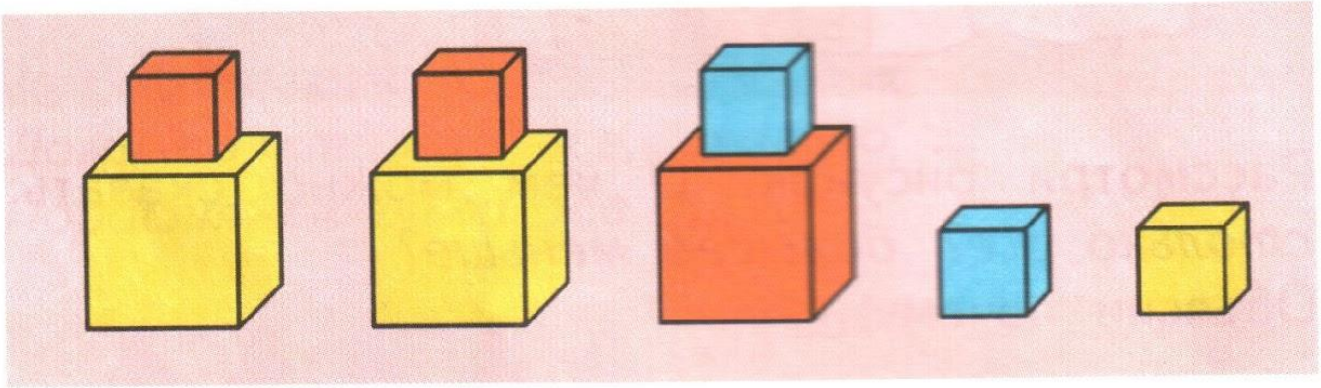

Каких листьев больше? меньше? На сколько?

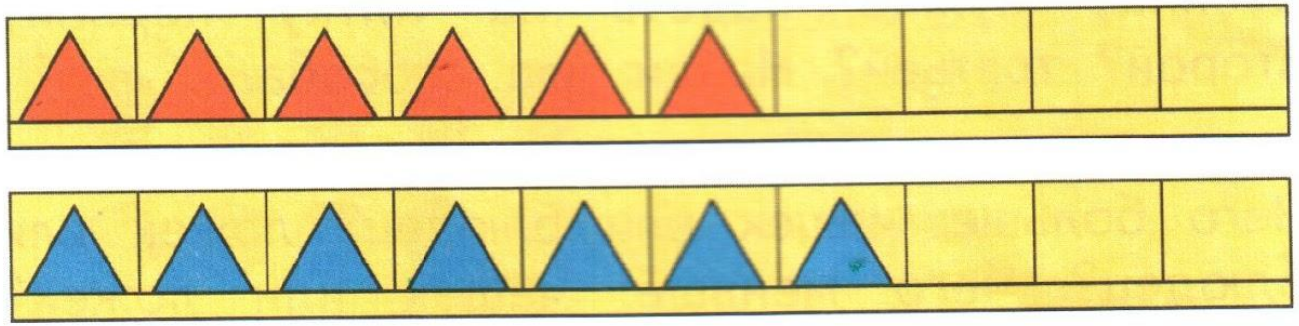

Каких кубиков больше? меньше? На сколько?

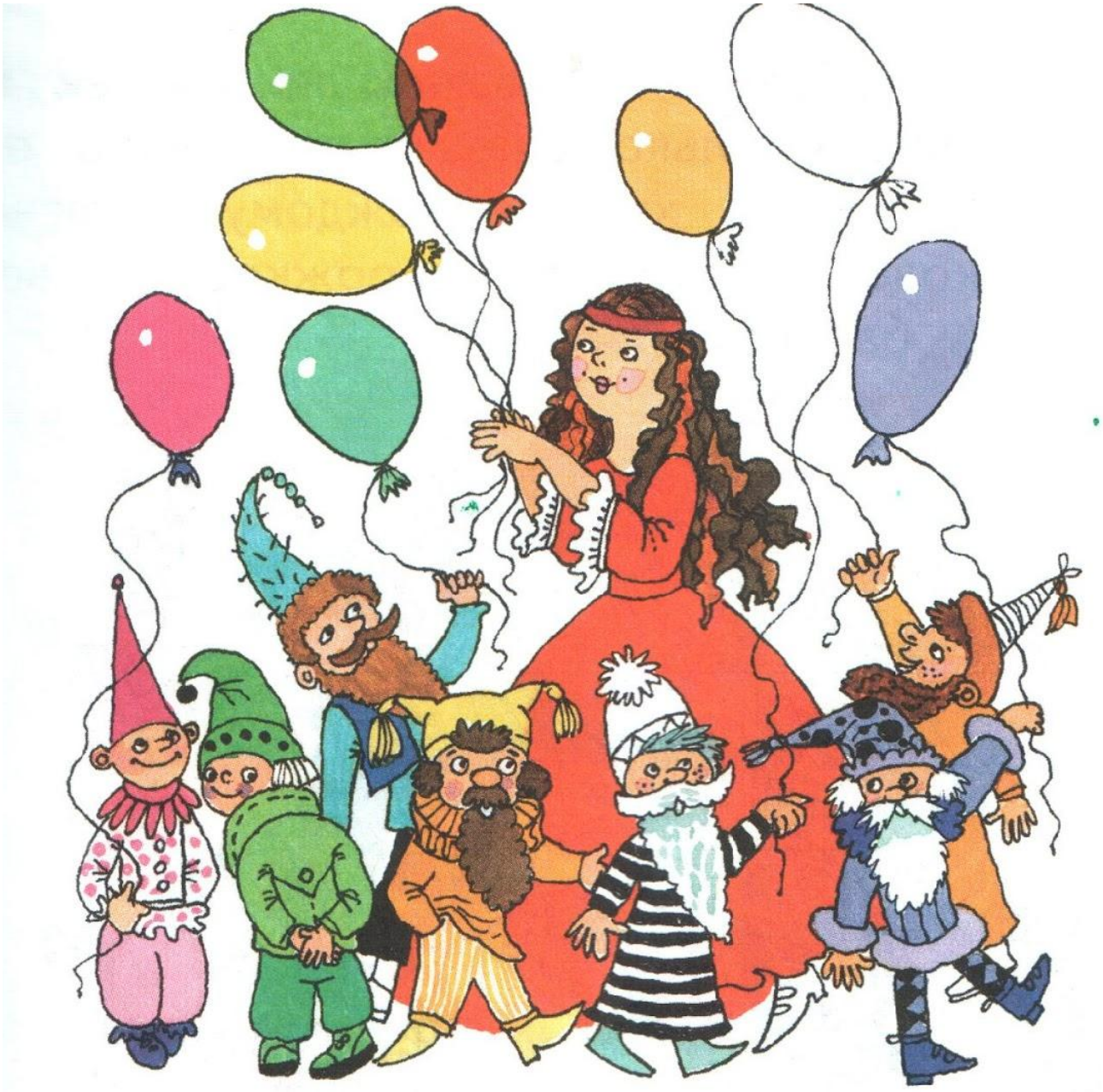

Как можно сделать так, чтобы красных и синих треугольников стало поровну? чтобы красных треугольников стало больше, чем синих? синих меньше, чем красных?

На утреннюю прогулку 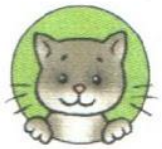 вышла раньше, чем 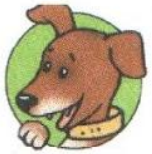 , но позже, чем 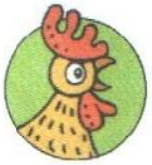 . Кто вышел на прогулку первым? вторым?

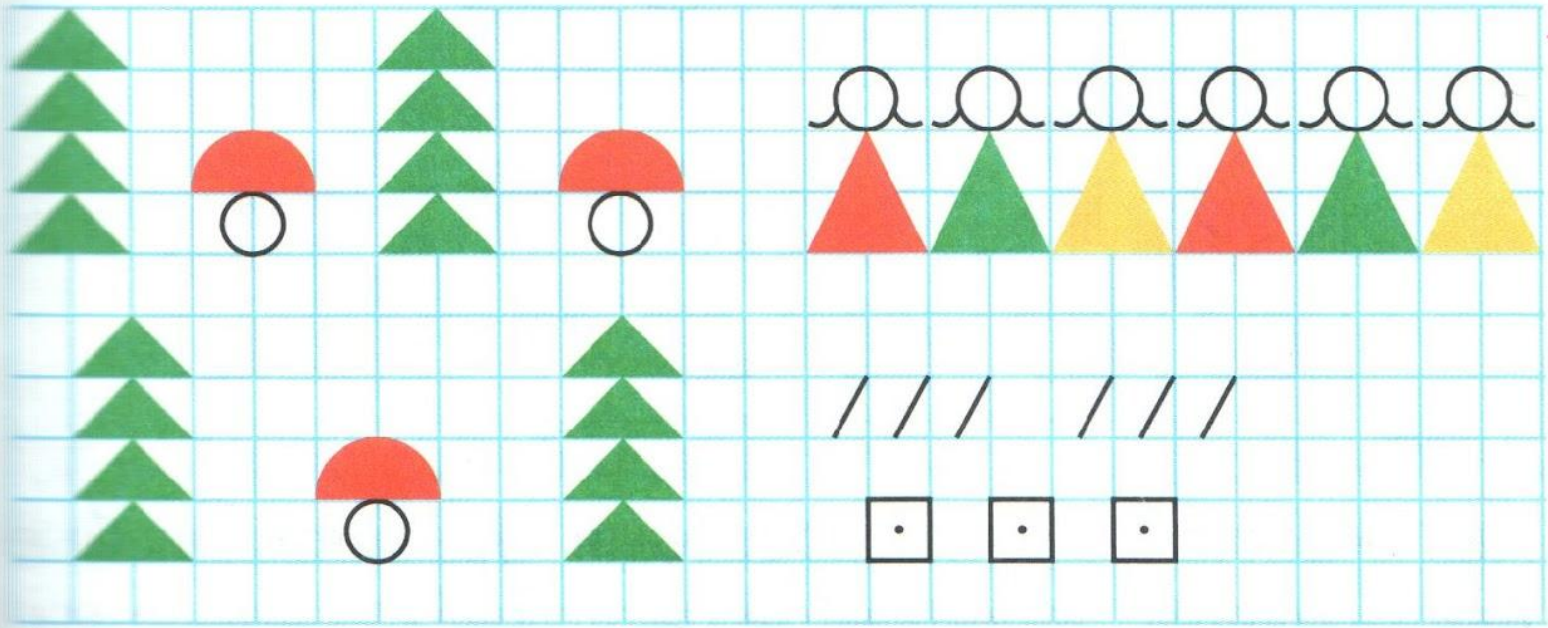

Столько же? Больше? Меньше?

Стр. 13 Ответ:

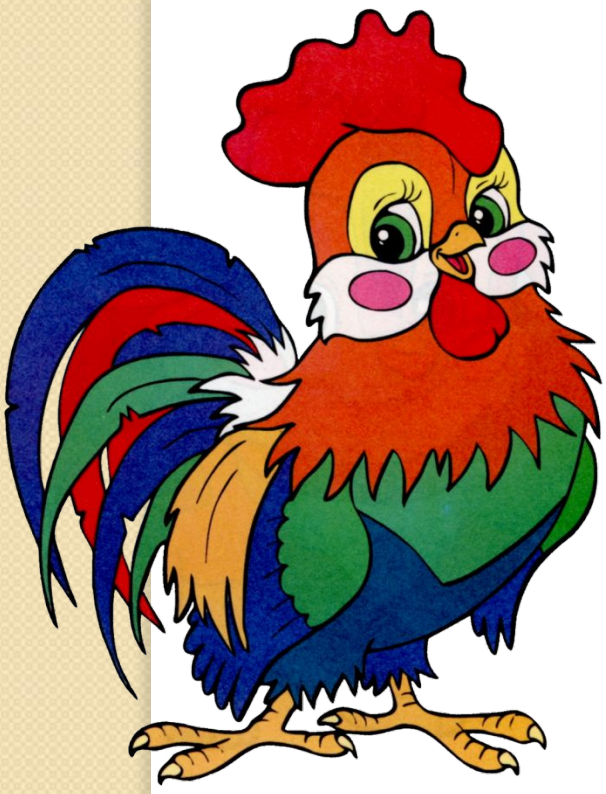

1

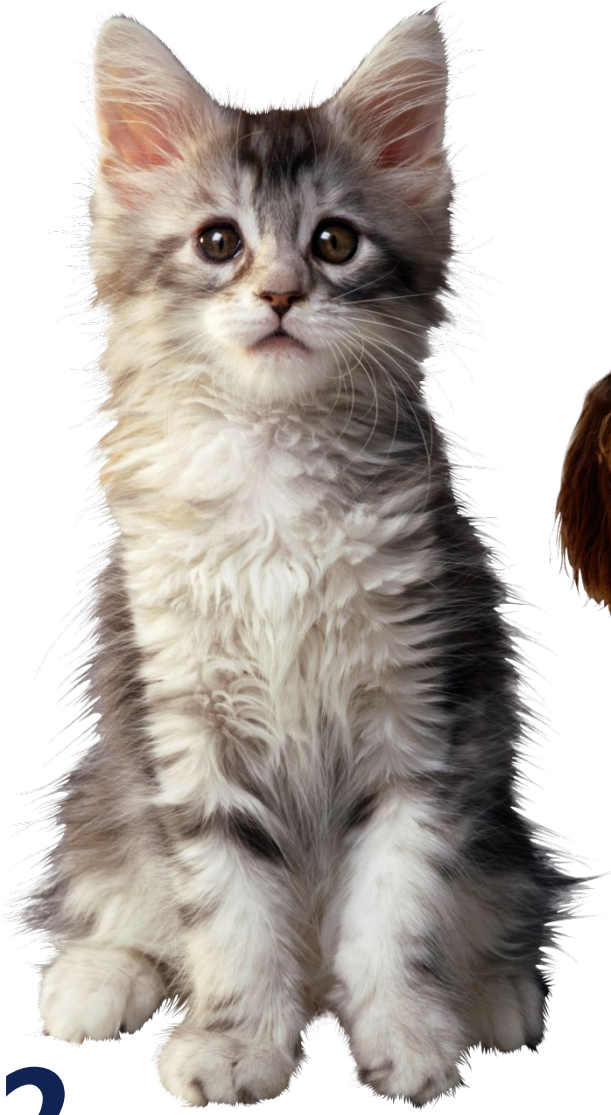

2

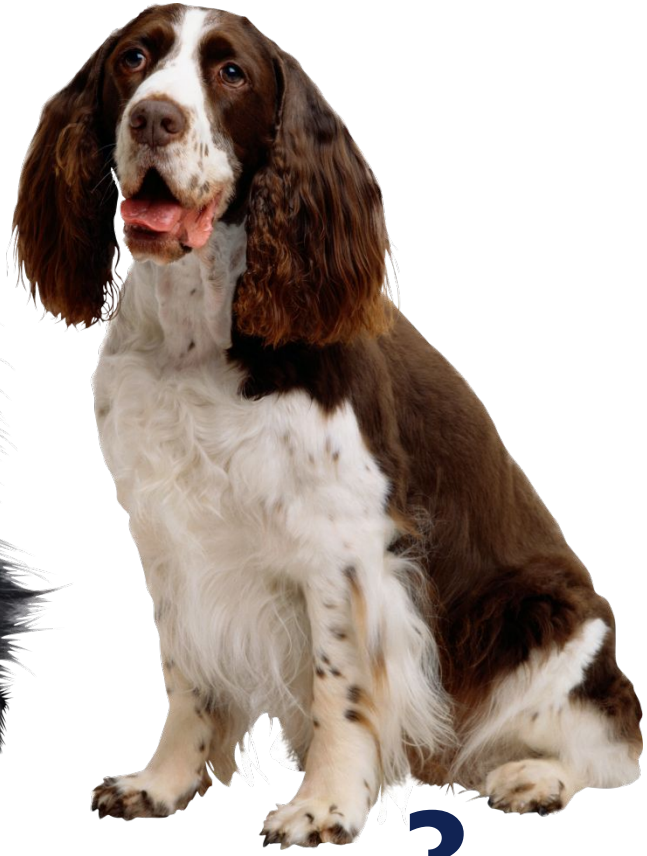

3

РАБОТА В ТЕТРАДИ

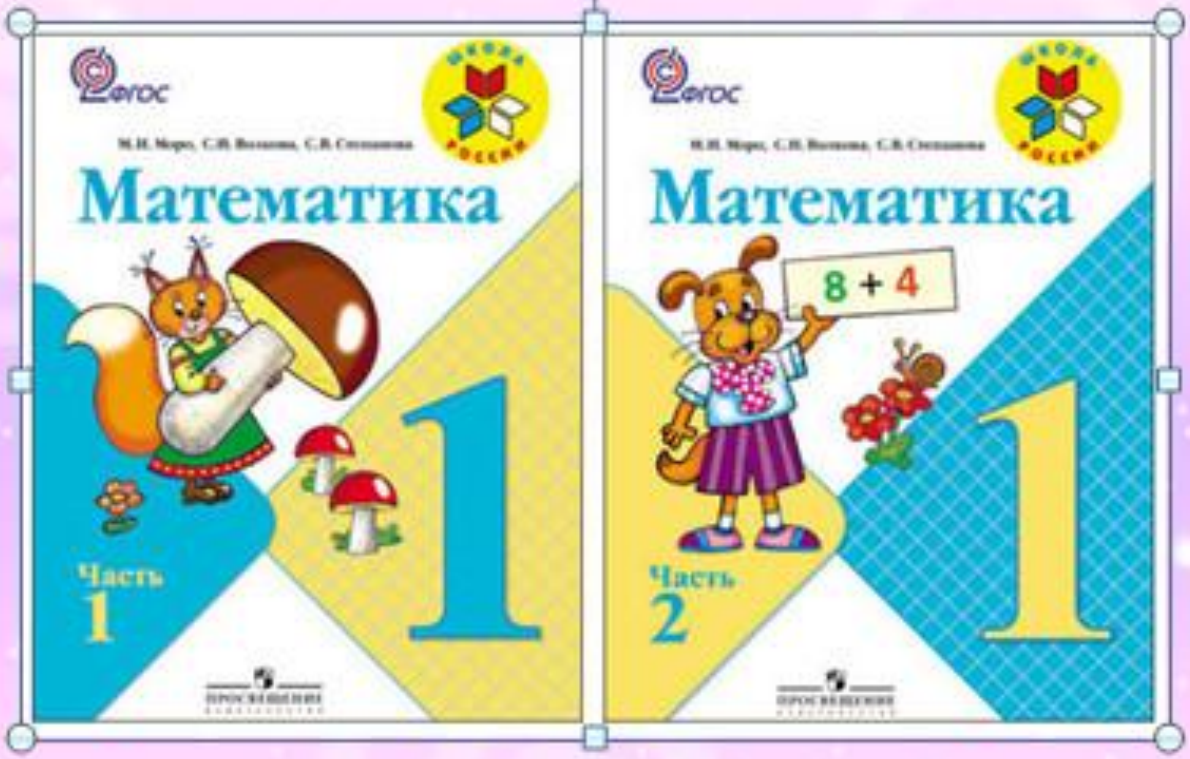

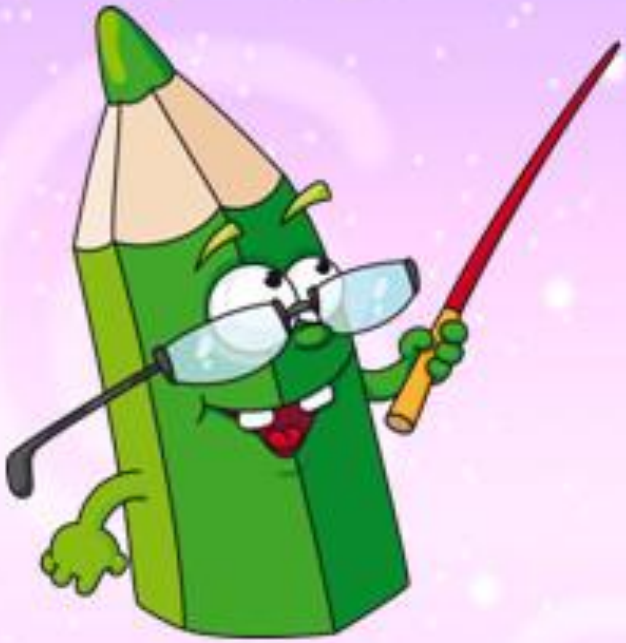

Стр. 7

На сколько больше? На сколько меньше?

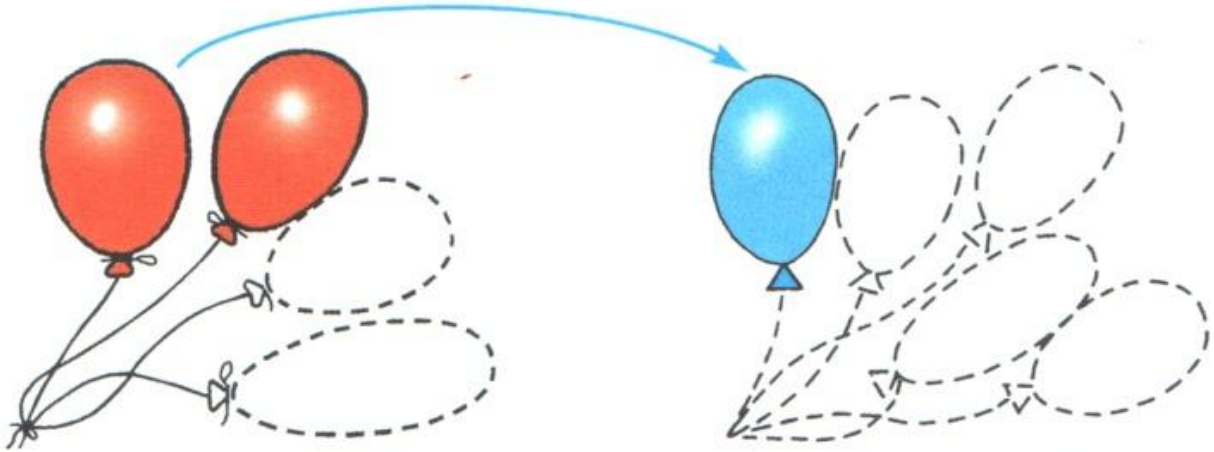

- Обведи и раскрась шарики парами: красный — синий, красный — синий.

Каких шариков больше и на сколько?

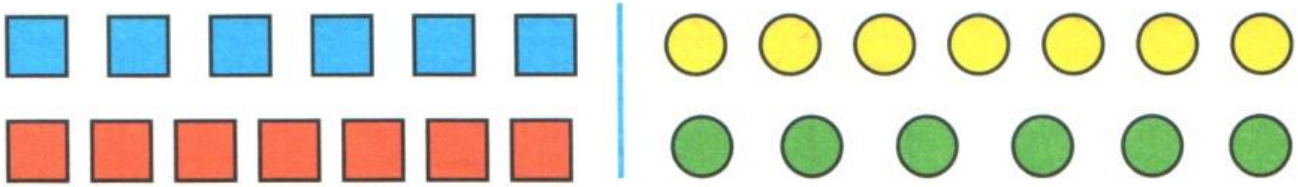

- Каких квадратов больше: синих или красных?
  Закрась ответ: □ .
  Покажи на рисунке, на сколько больше.

  Каких кругов меньше: жёлтых или зелёных?
  Закрась ответ: ○ .

- Продолжи рисунок: сначала измени только цвет фигуры, а затем цвет и размер.

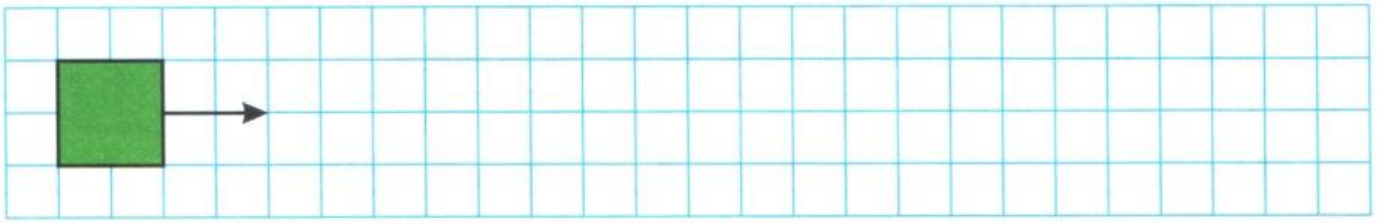

- Обведи крестики и нарисуй столько же.

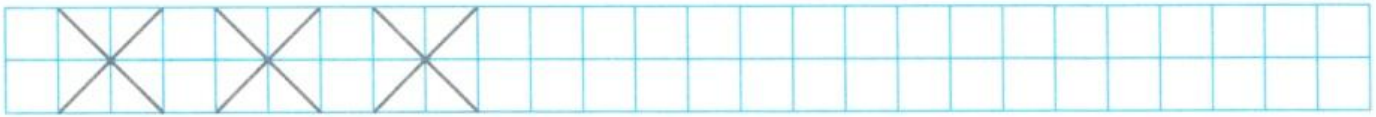

коне

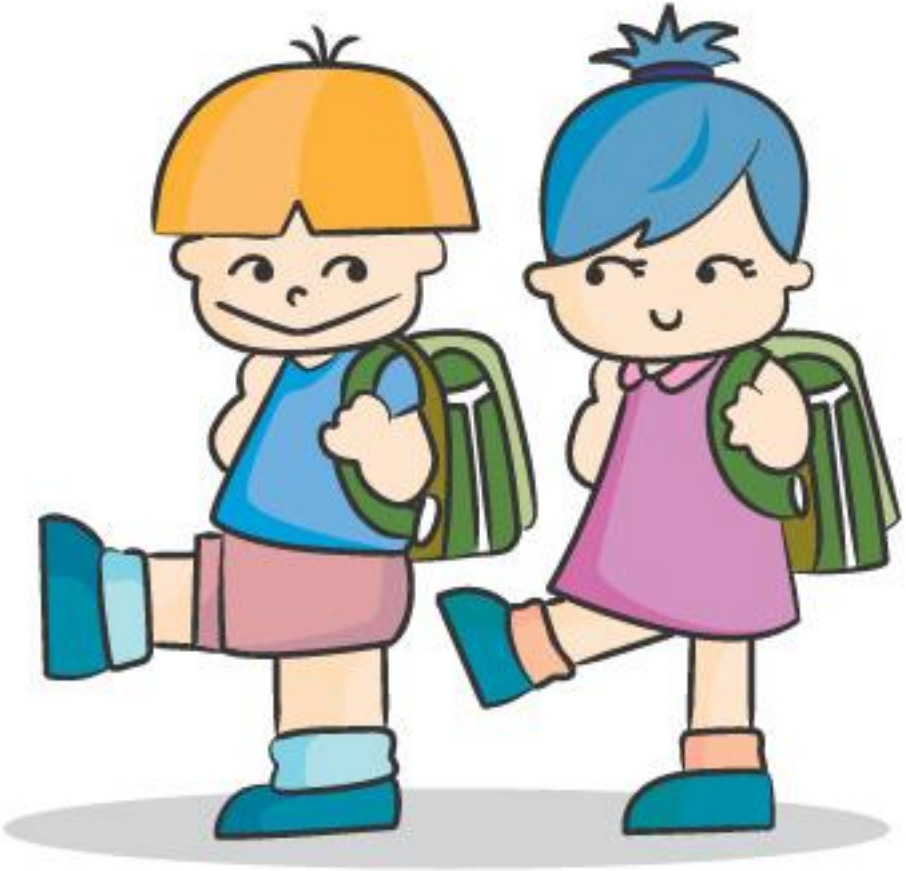

ц