Отрезок.
Длина отрезка.

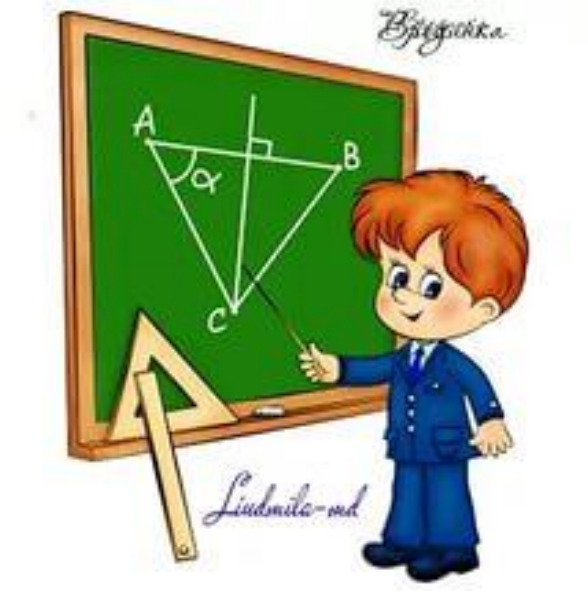

Сагайдакова Т.С., с. Миасское

http://aida.ucoz.ru

140:2 = 70

+50

120

:4

30

-29

1

x8

560 +

44

1000 0

:10

100

+

101

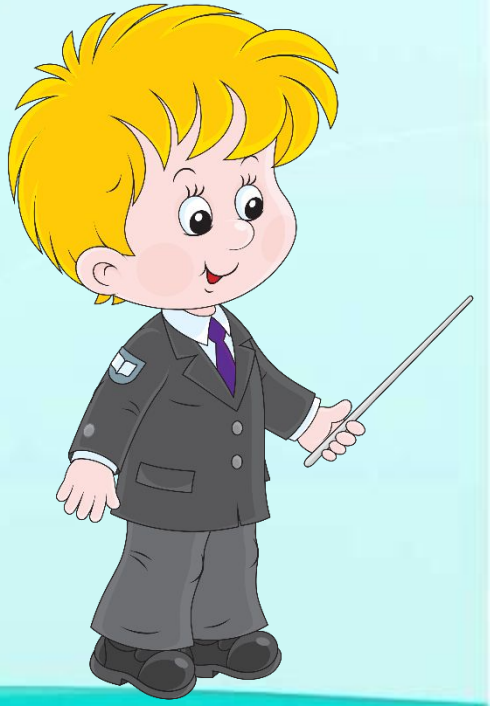

http://aida.ucoz.ru

1.

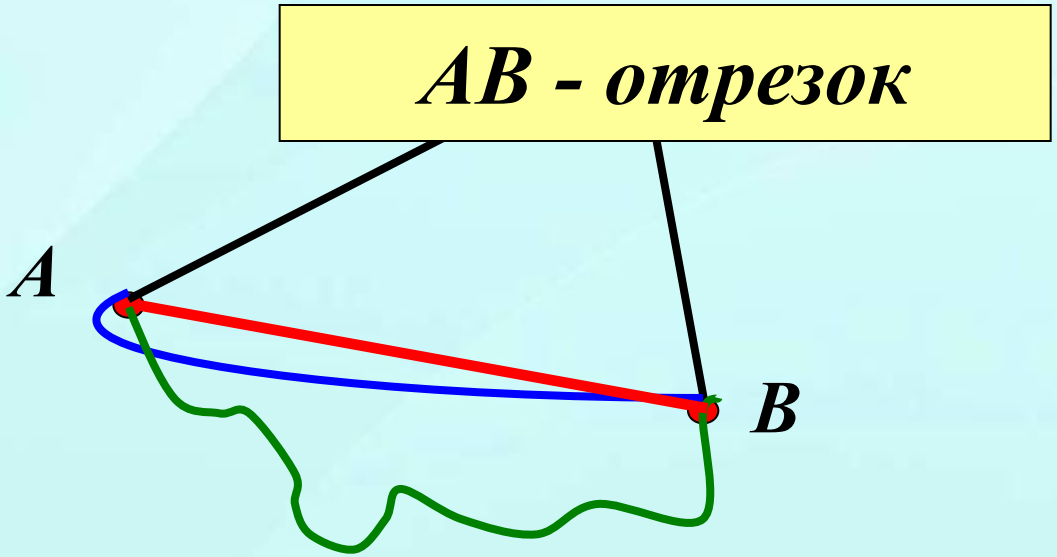

Нарисуйте в тетради две точки.

2. Обозначьте их буквами А и В.

3. Соедините точки А и В разными способами.

- Часть прямой, ограниченная двумя точками.
- Точки А и В- концы отрезка.
- Запись АВ или ВА.

http://aida.ucoz.ru

Появление и развитие геометрических знаний

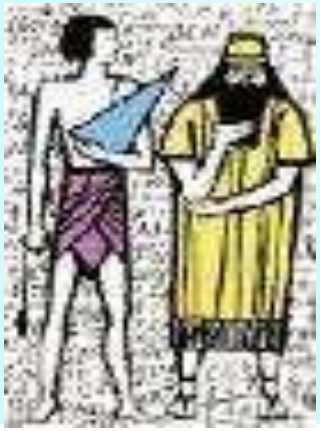

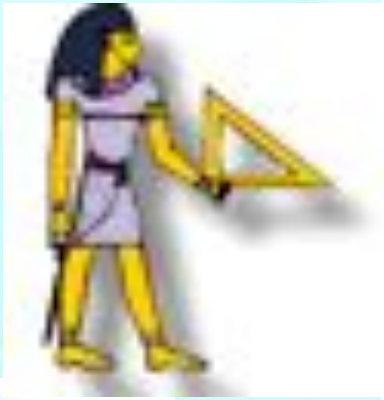

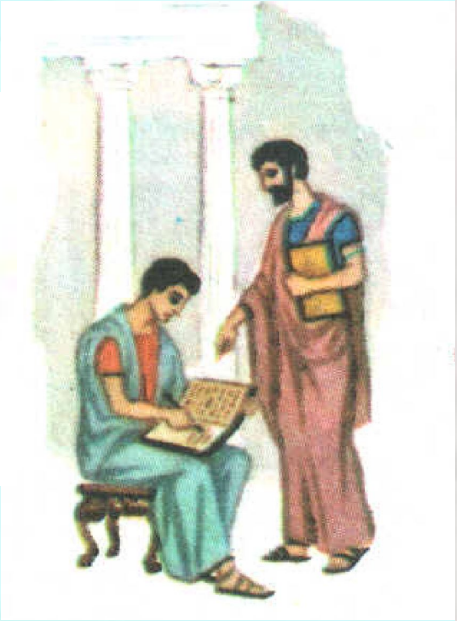

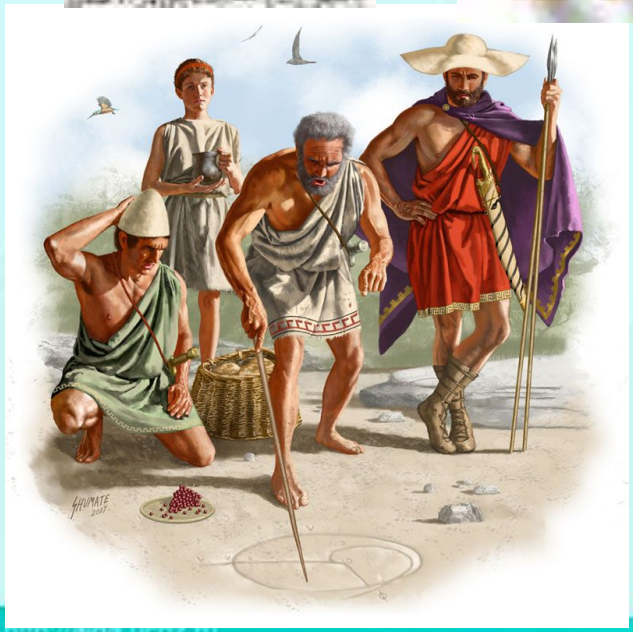

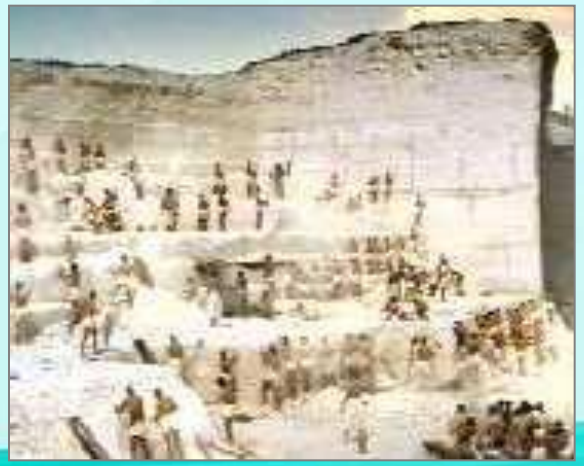

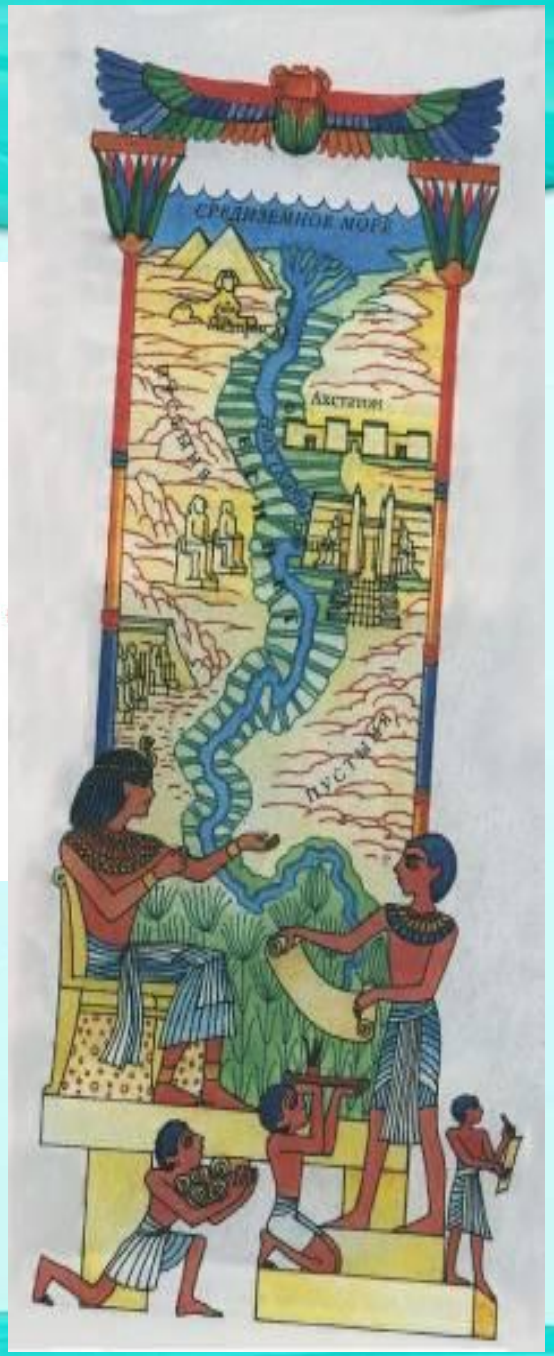

Геометрия – наука, занимающая изучением геометрических фигур

Планиметрия

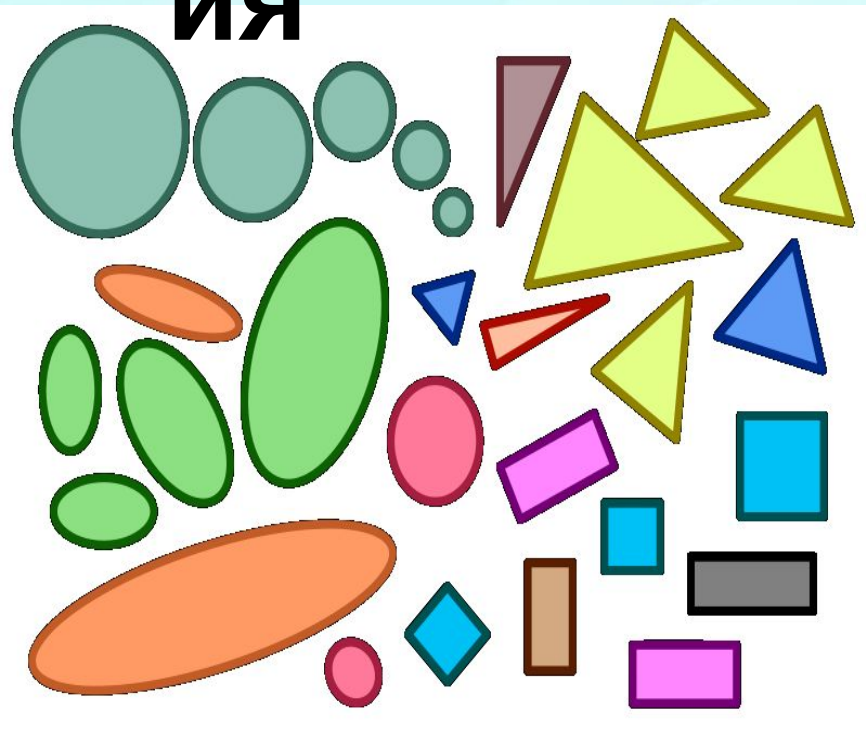

Стереометрия

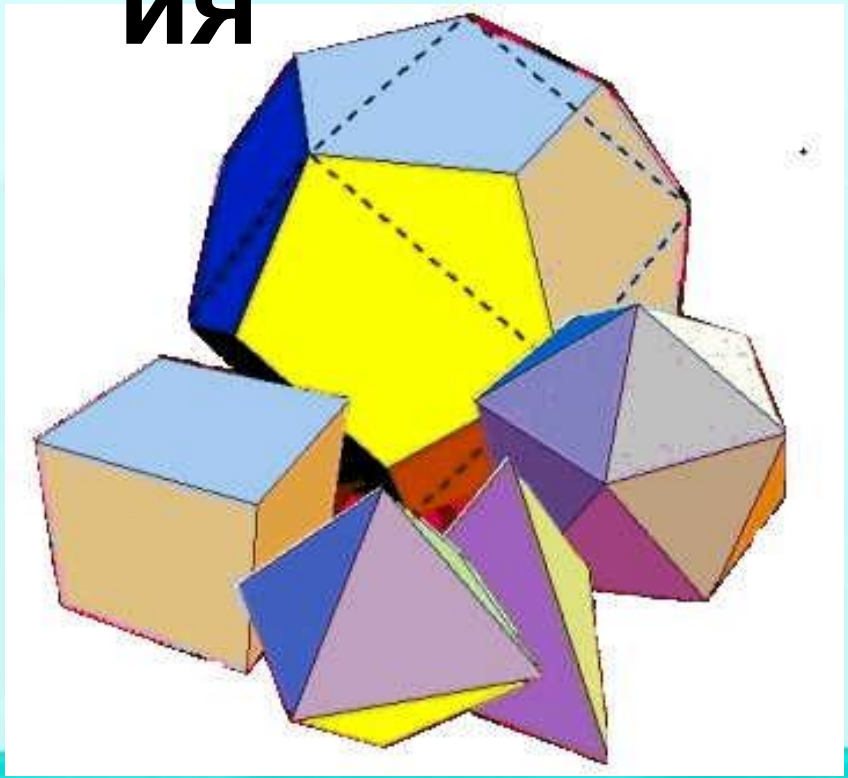

http://aida.ucoz.ru

Определите, какие из точек лежат на отрезке AB, а какие не лежат.

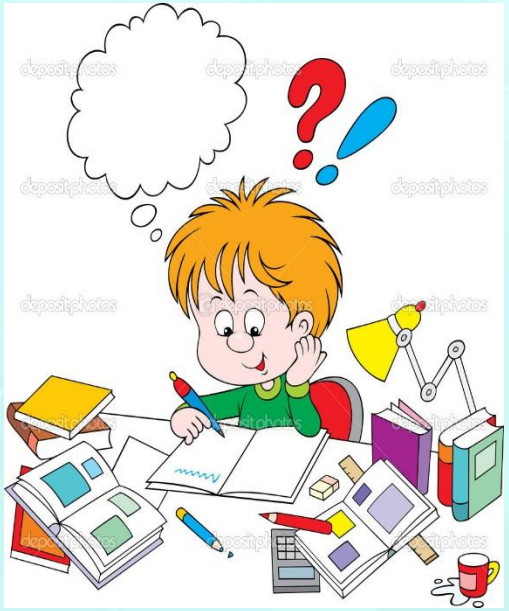

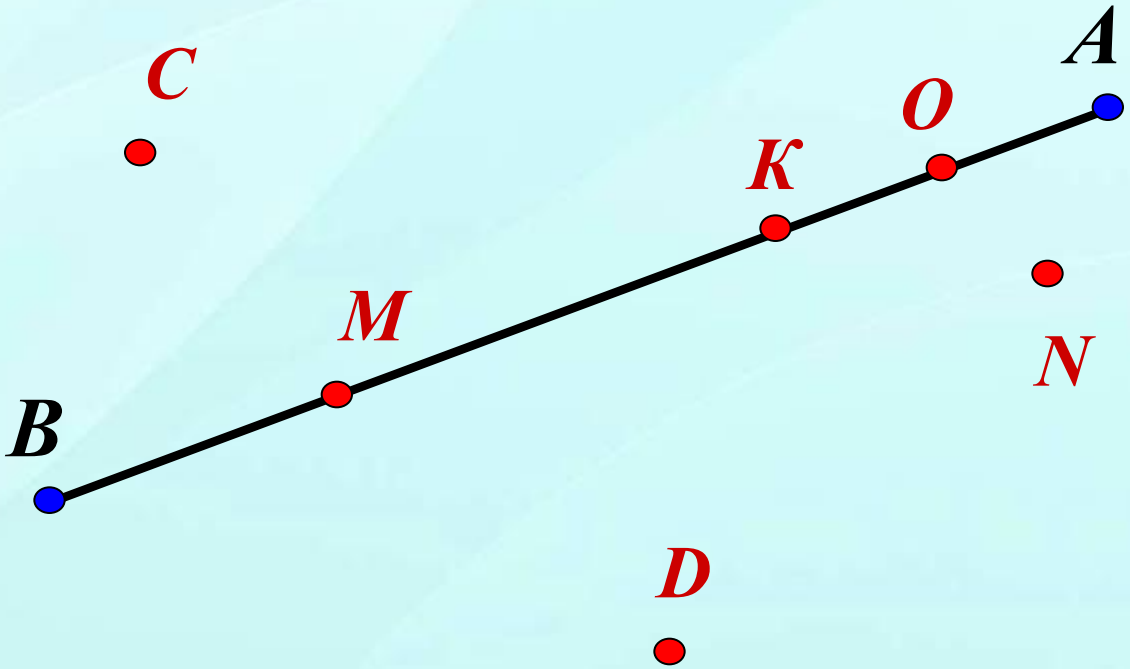

http://aida.ucoz.ru

Сколько на рисунке отрезков? Запишите их.

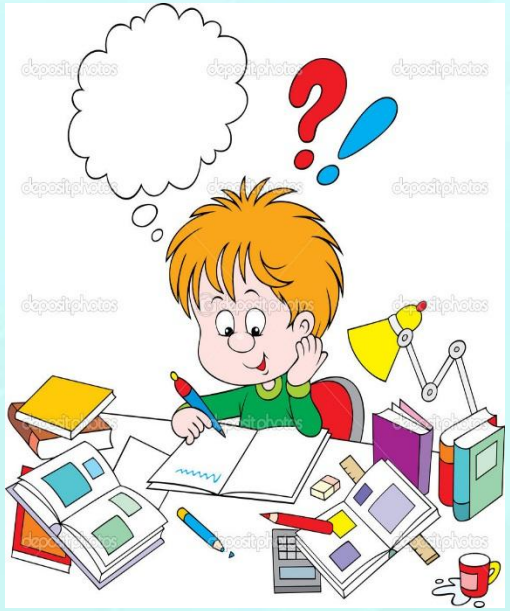

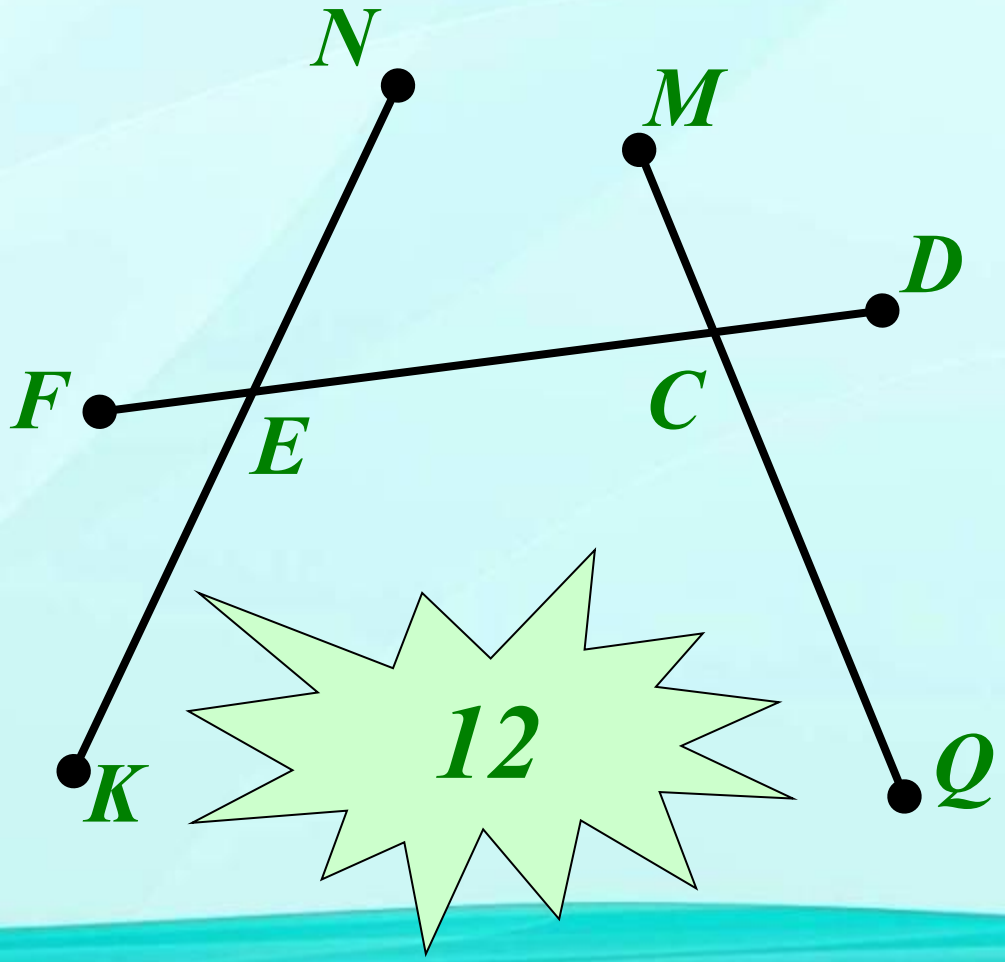

http://aida.ucoz.ru

Сколько на рисунке отрезков? Запишите их.

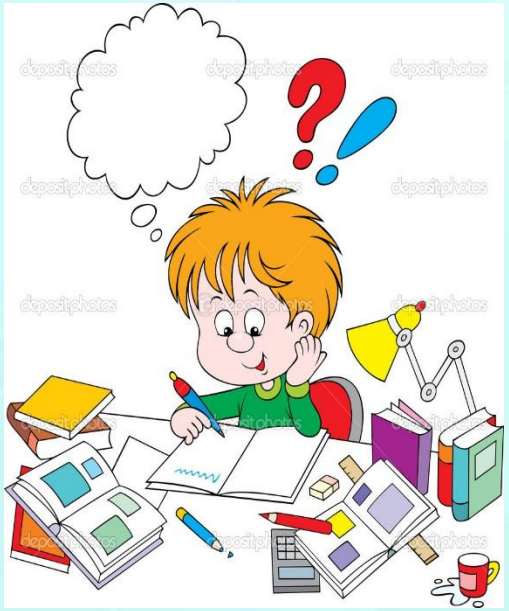

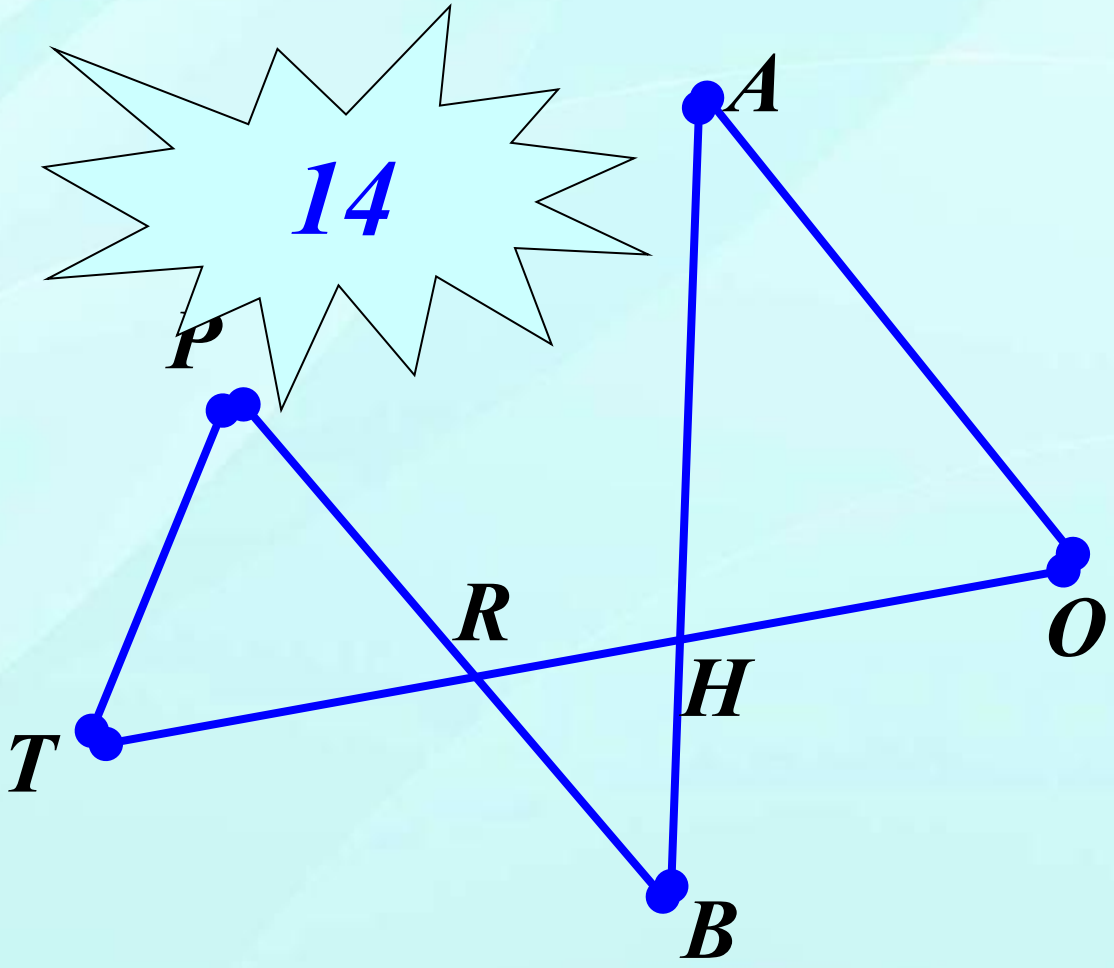

http://aida.ucoz.ru

Физкультминутка

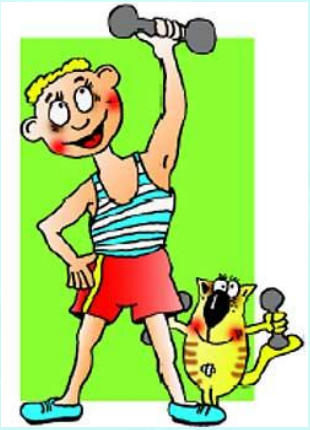

Раз – подняться на носки и улыбнуться.

Два – согнуться, разогнуться.

Три – в ладоши три хлопка,
головою три кивка.

На четыре – руки шире.

Пять – руками помахать.

Шесть – за парту тихо сесть.

http://aida.ucoz.ru

Инструменты, необходимые на уроке.

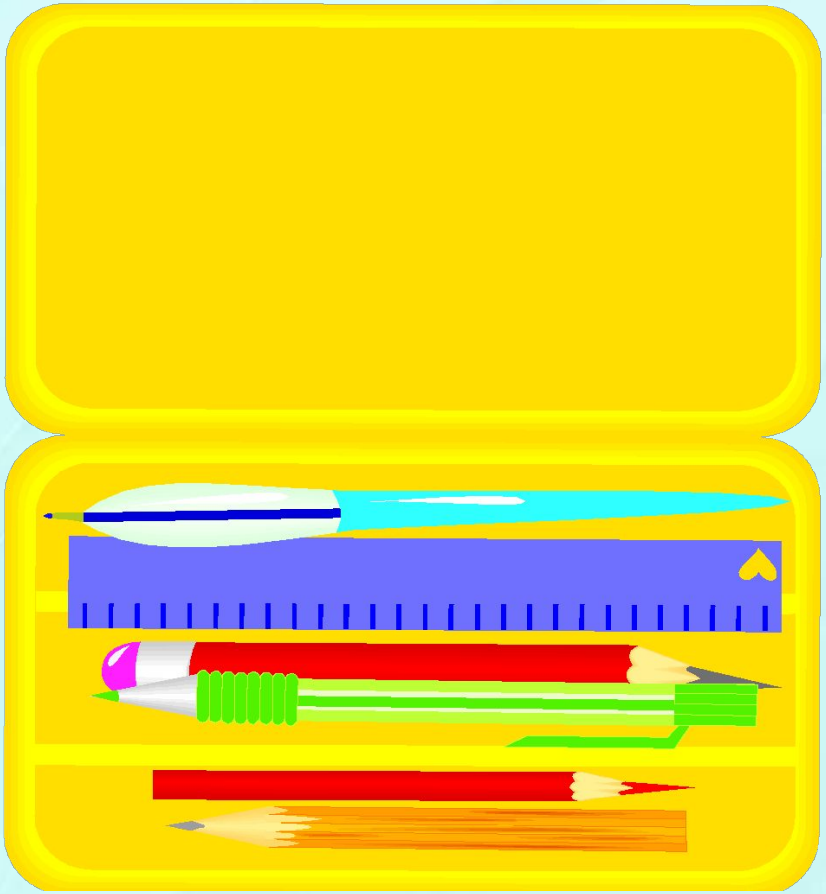

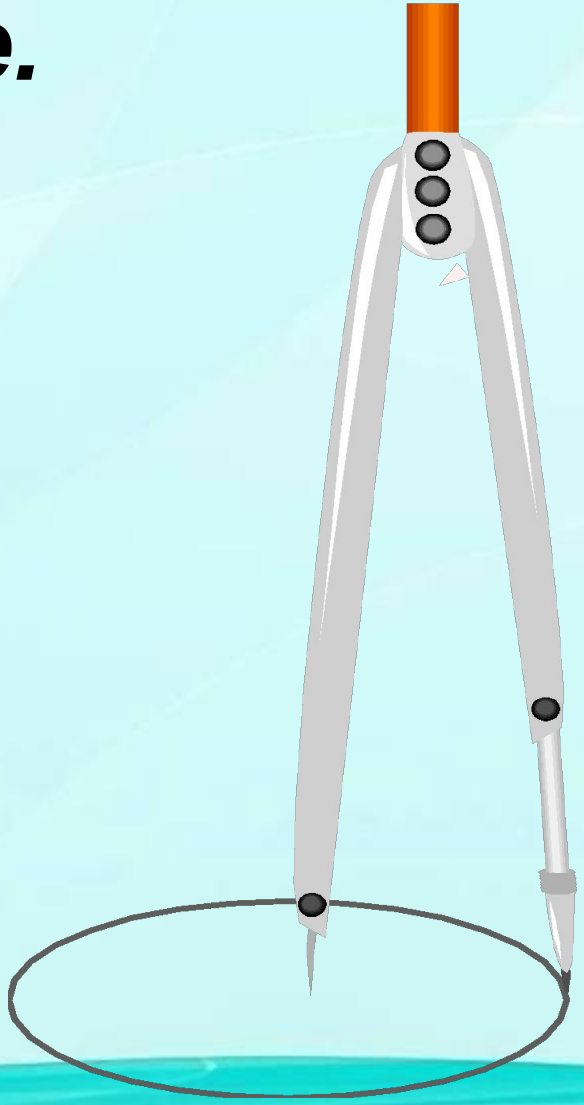

http://aida.ucoz.ru

Измерение длины отрезка

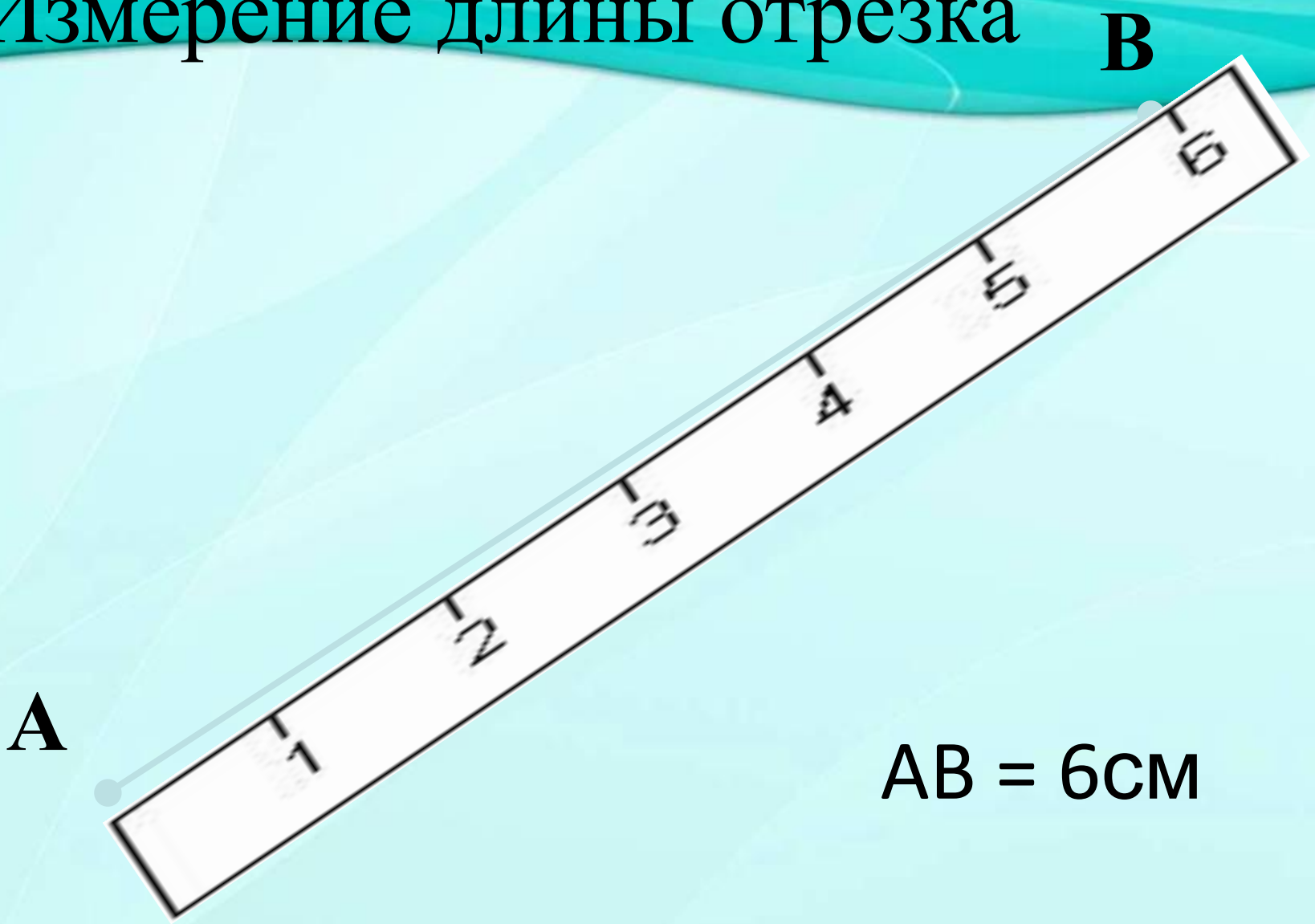

AB = 6см

http://aida.ucoz.ru

Единицы измерения длины.

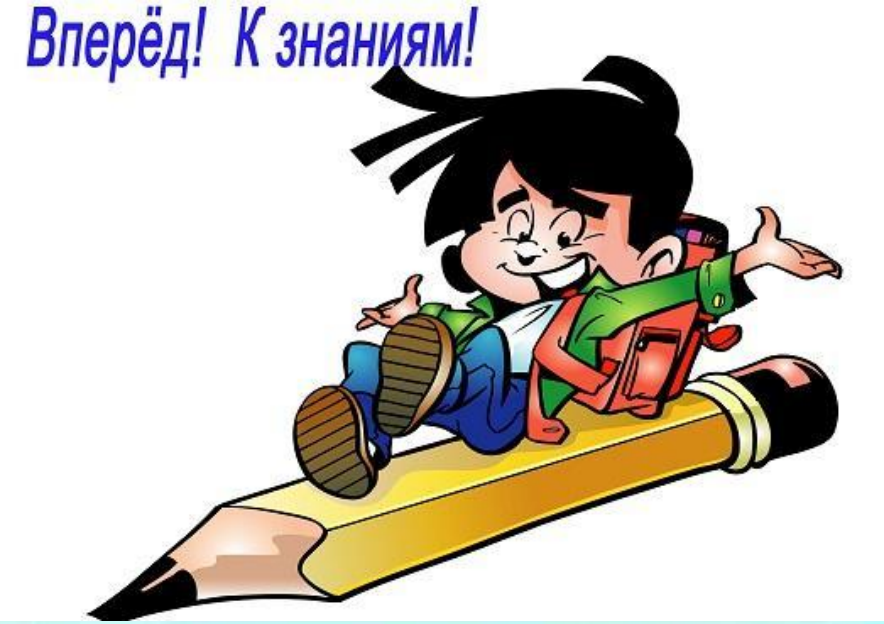

- 1 м
- 1см
- 1мм
- 1км
- 1дм

http://aida.ucoz.ru

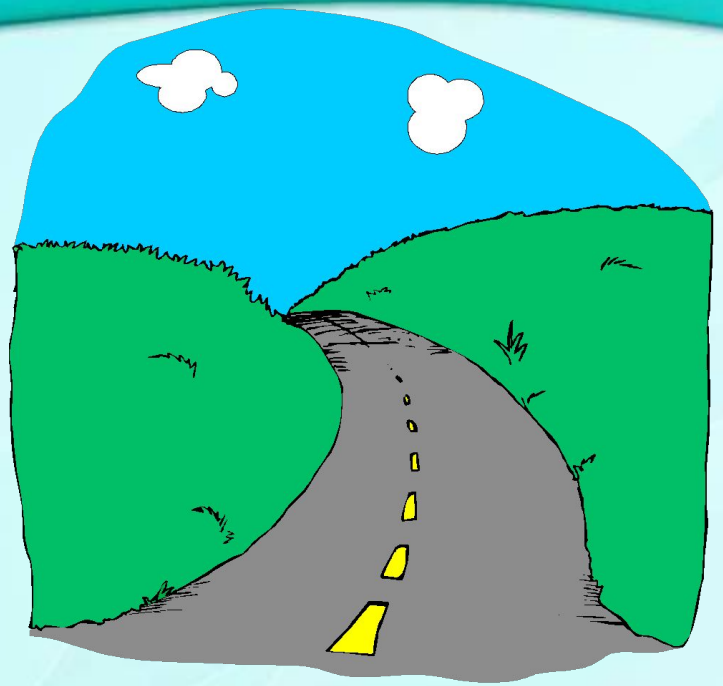

1 км = 1000 м

1 м = 10 дм = 100 см

1 дм = 10 см

1 см = 10 мм

Начертите отрезок CD = 6 см 8 мм. Отметьте на нем точку A так, чтобы AC = 4 см 3 мм. Чему равна длина отрезка AD?

http://aida.ucoz.ru

Выбери и укажи правильный вариант ответа.

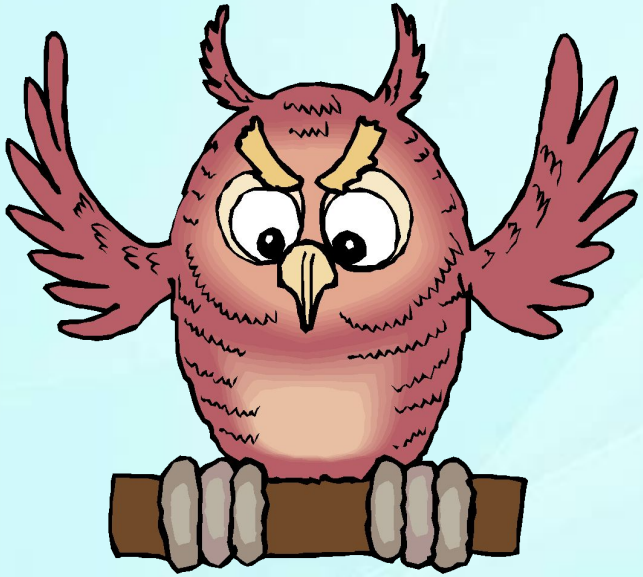

10 км 15 м

10015 м

1015 м

10150 м

http://aida.ucoz.ru

Выбери и укажи правильный вариант ответа.

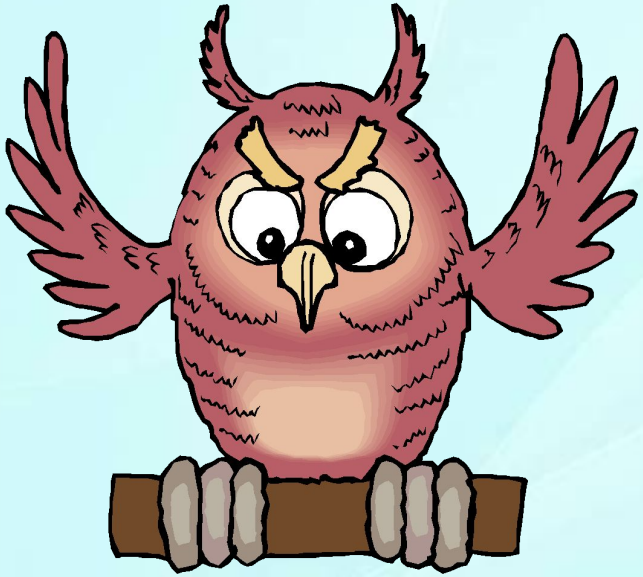

3070 дм

30070 дм

3км 7 дм

30007 дм

http://aida.ucoz.ru

Выбери и укажи правильный вариант ответа.

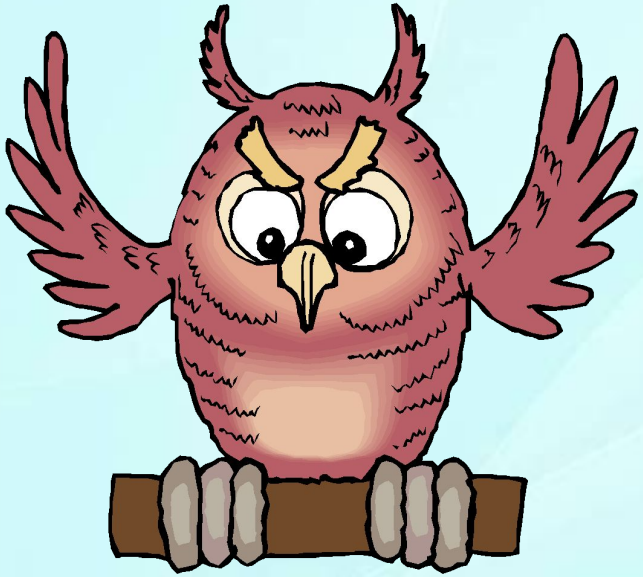

3 м 2 дм 4 см

3240 мм

3024 мм

3204 мм

http://aida.ucoz.ru

Старинные меры длины.

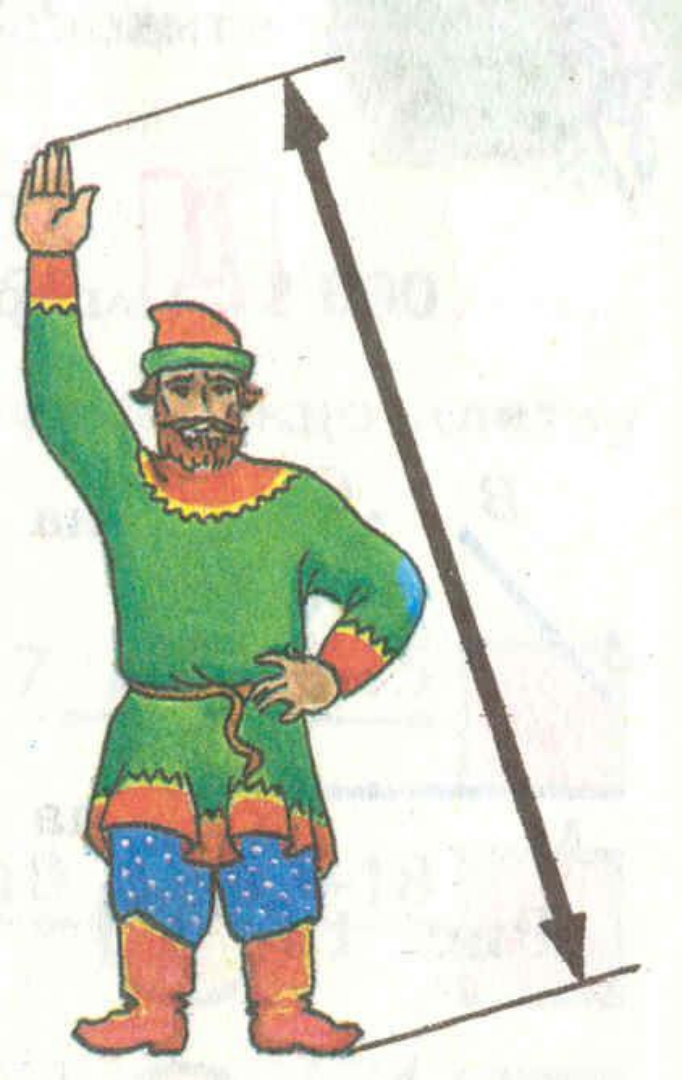

Косая сажень

(248 см)

http://aida.ucoz.ru

Старинные меры длины.

Маховая сажень

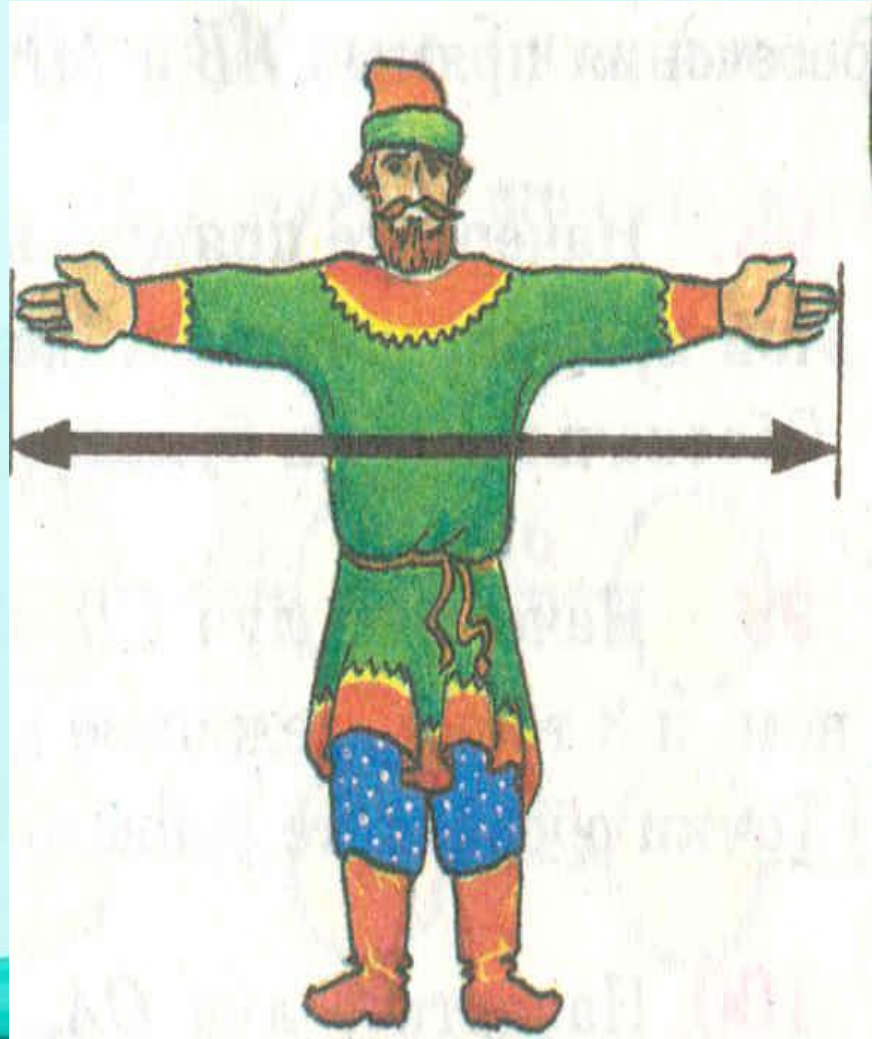

(176 см)

http://aida.ucoz.ru

Старинные меры длины.

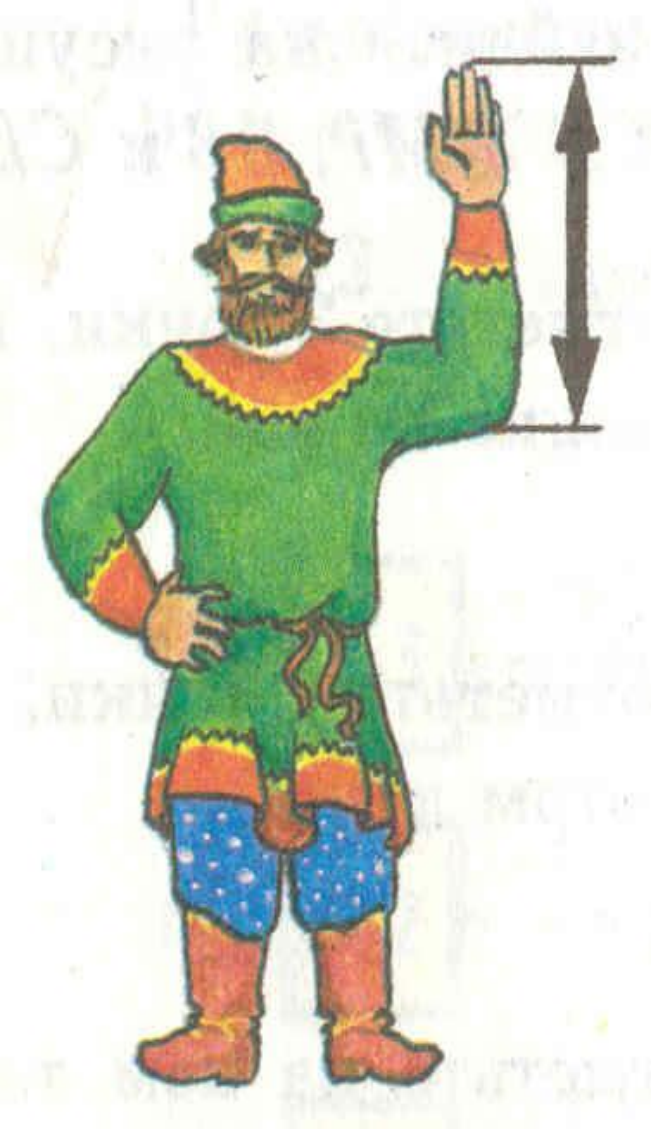

Локоть

(45 см)

http://aida.ucoz.ru