Урок математики

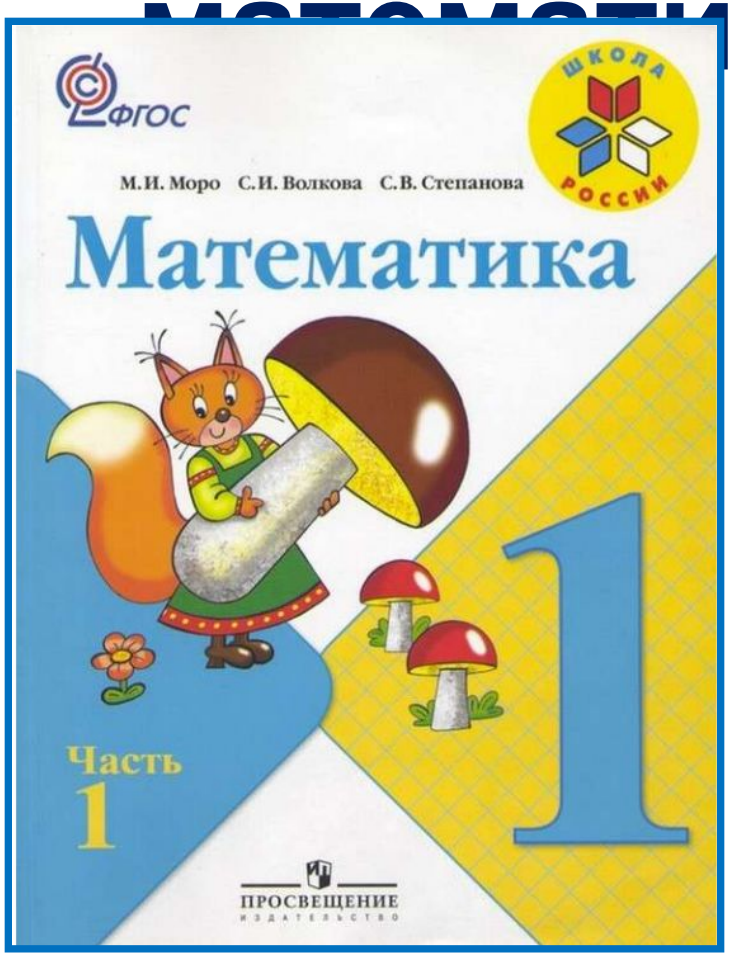

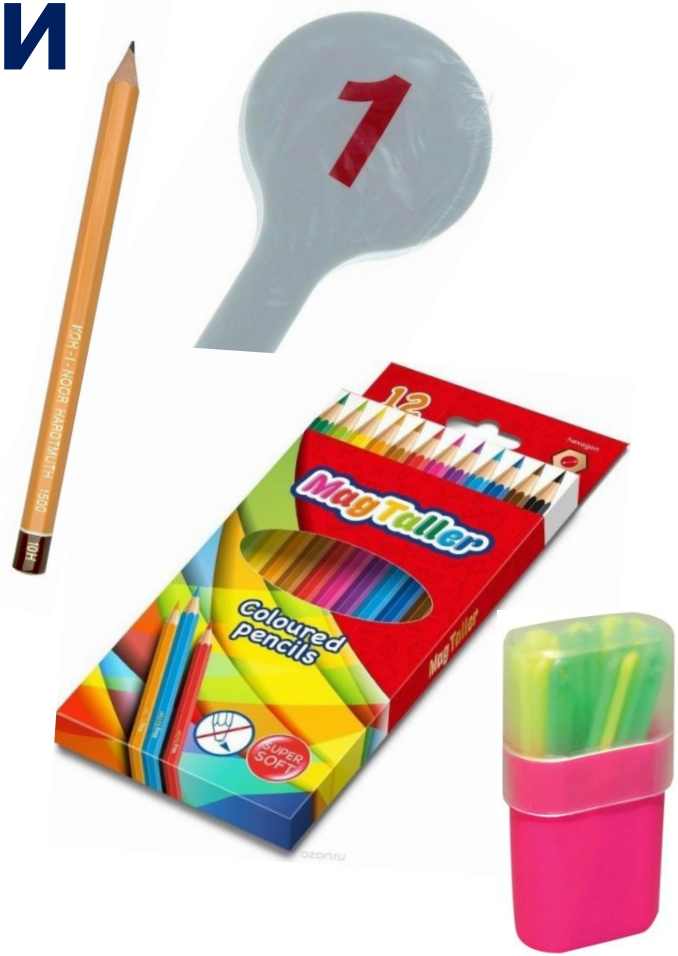

Игра «Почтальон»

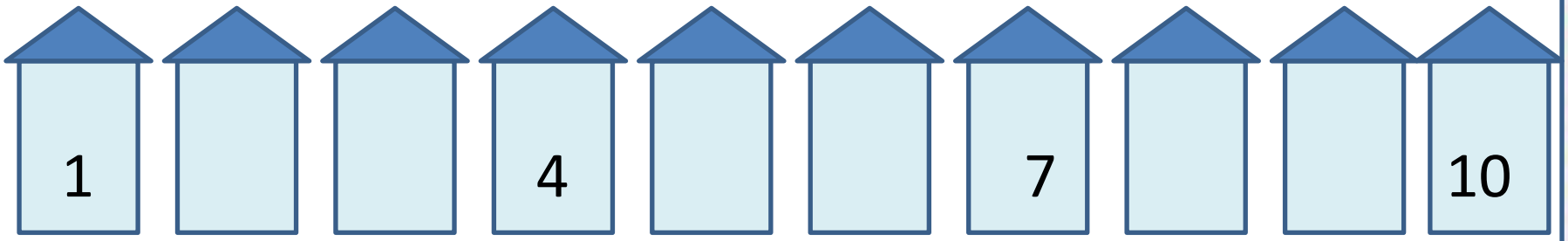

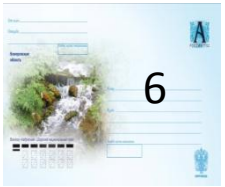

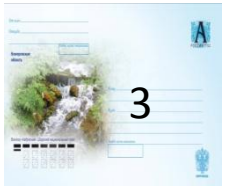

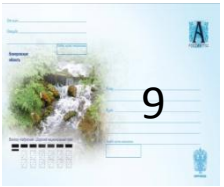

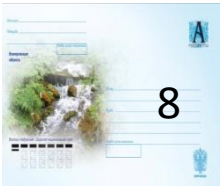

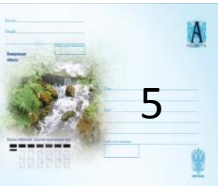

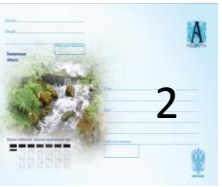

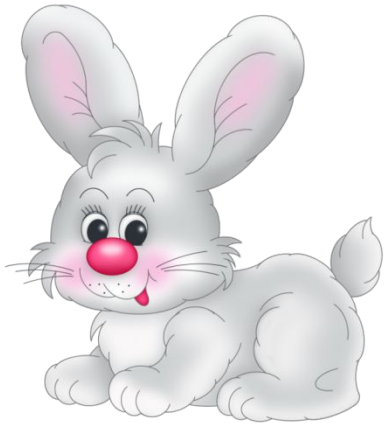

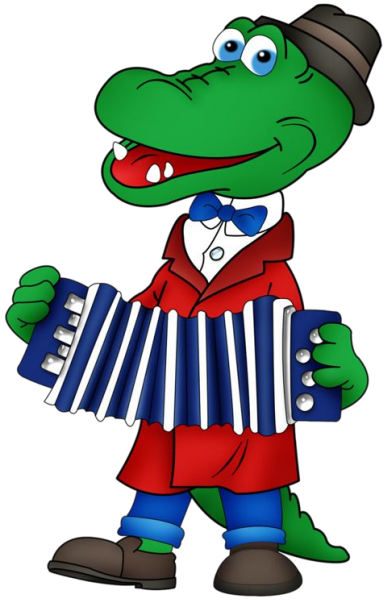

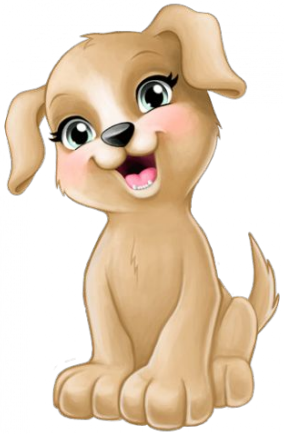

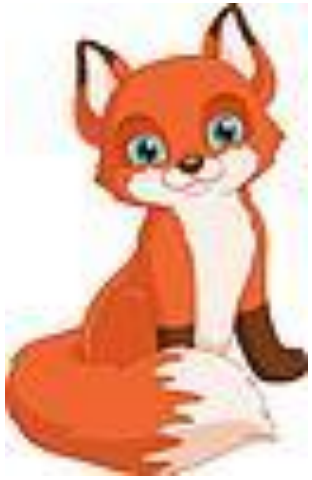

Кто вышел первый, если он стоит слева от собачки?

Чего много?

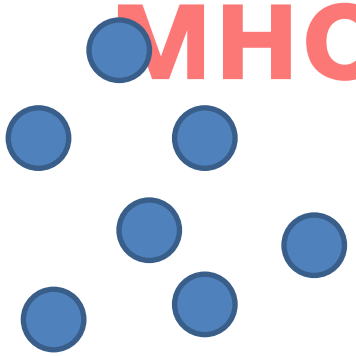

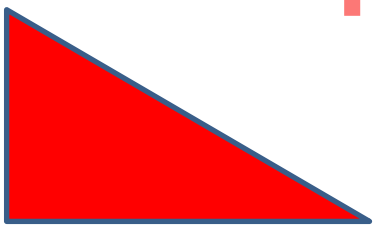

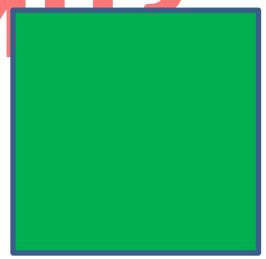

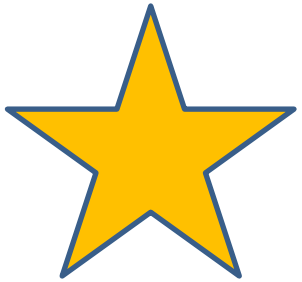

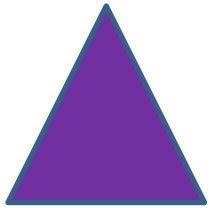

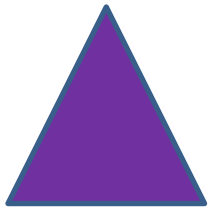

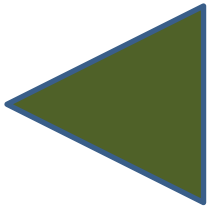

Чего один?

Много. Один

О чём можно сказать *много*? *один*?

1

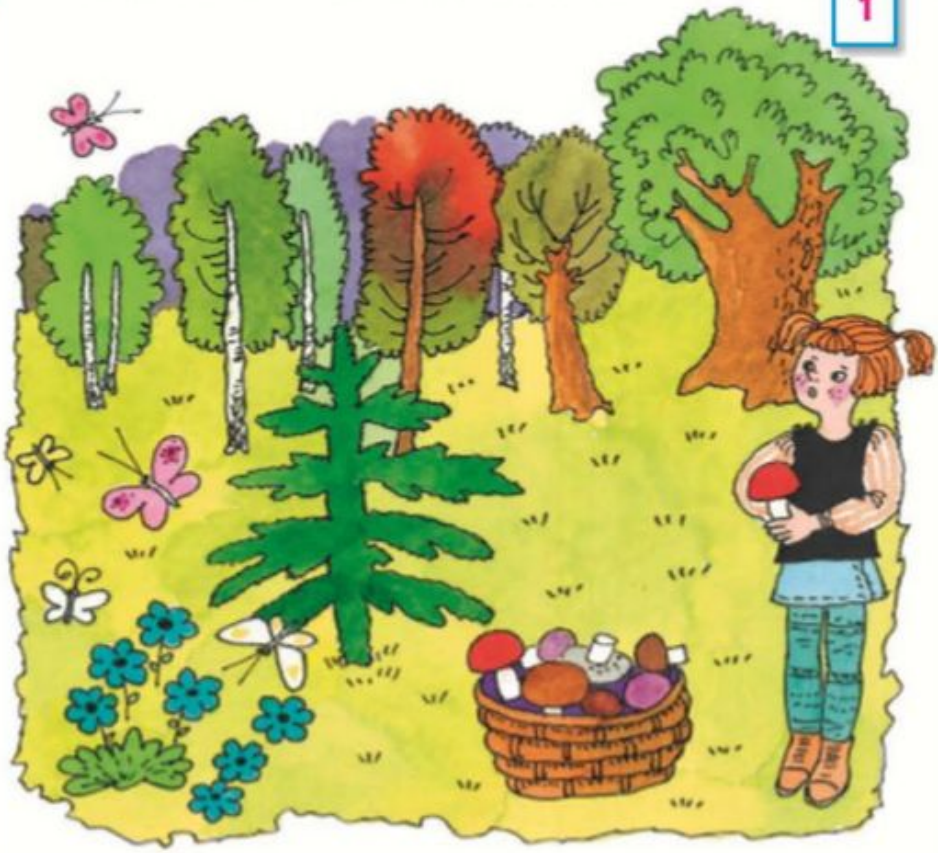

Рассмотри рисунок.
Сколько деревьев в лесу? Сколько ёлочек на поляне? Сколько грибов у девочки в корзине? в руке?

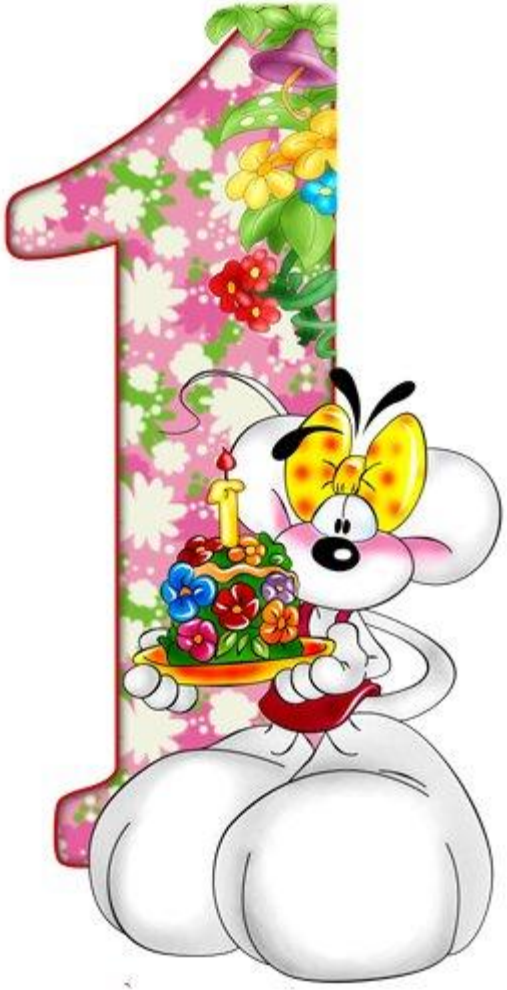

Где мы встретим **единицы**?
Клюв один у каждой птицы,
Есть один хвост у дельфина,
И один хвост у павлина,
Хобот у слона один,
Руль один у всех машин,
У Земли Луна одна,
Нам она в ночи видна.

Сосчитай – ка!

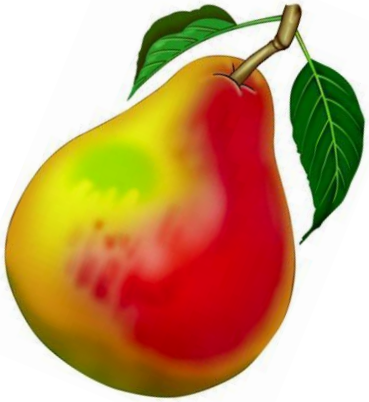

Три спелых груши
На веточке качалось
Две груши снял Павлуша,
А сколько груш осталось?

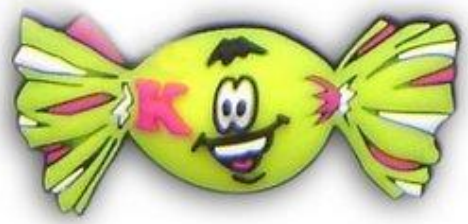

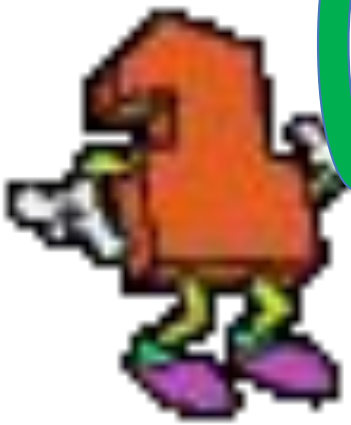

Внуку Шуре добрый дед
Дал вчера семь штук конфет.
Шесть конфеток ску
Сколько же осталось

физминутка

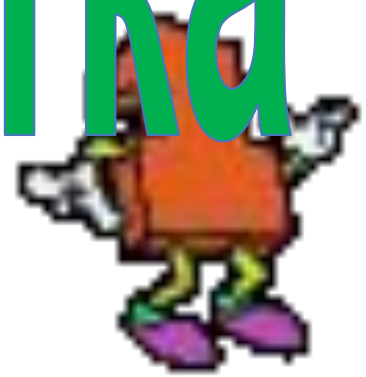

1 1

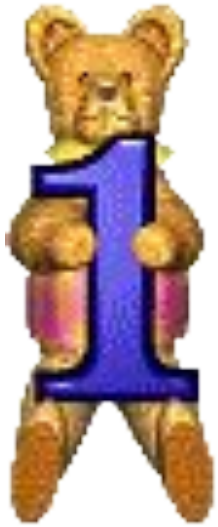

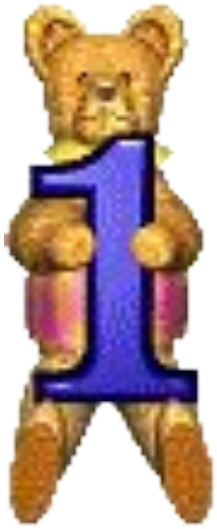

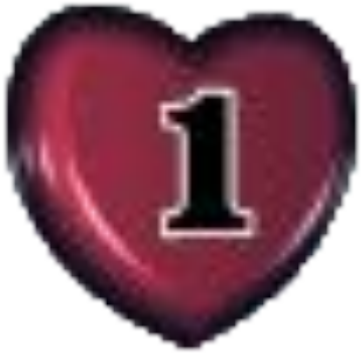
1

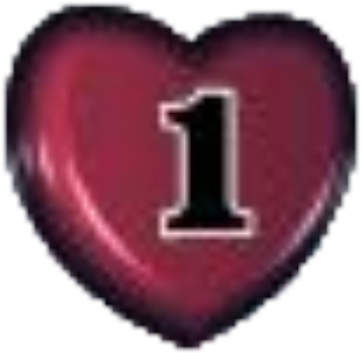
1

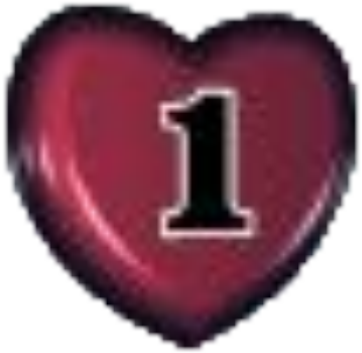
1

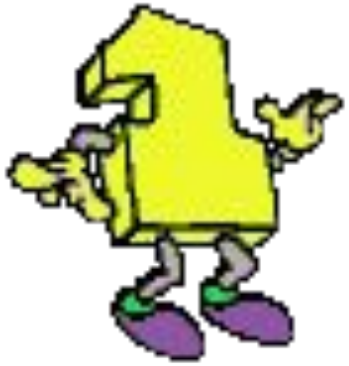

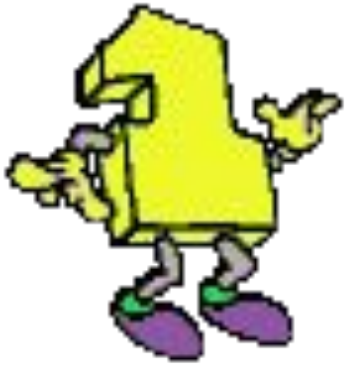

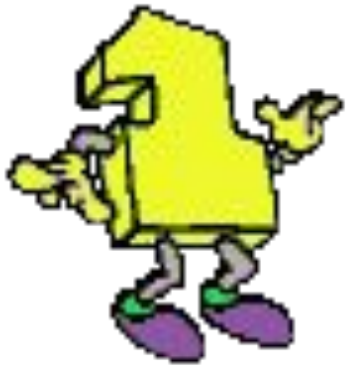

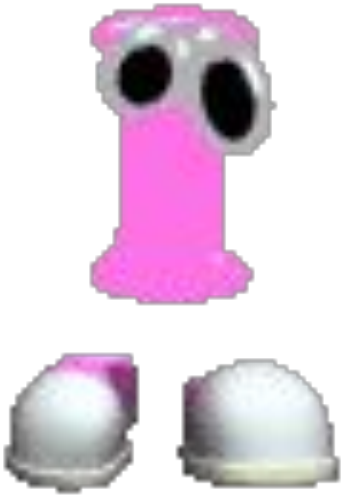

Молодцы!

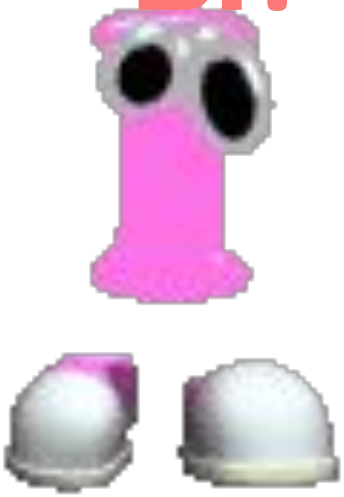

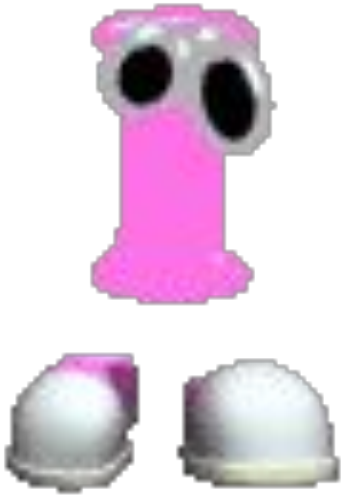

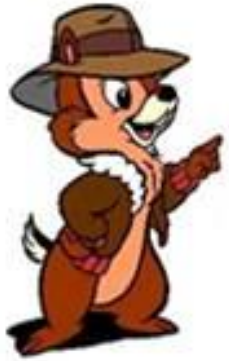

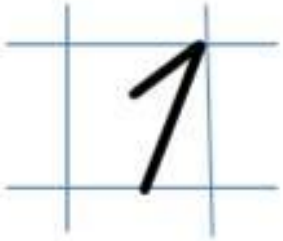

Цифра 1 произносится, как слово «ОДИН» или «ЕДИНИЦА». В тетради пишется вот так:

Или вот так:

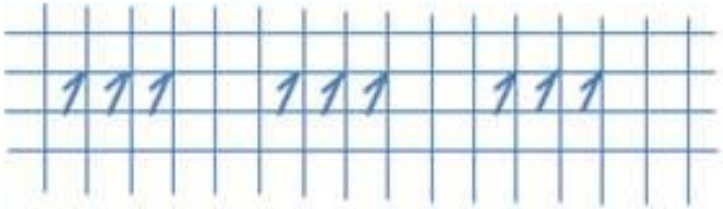

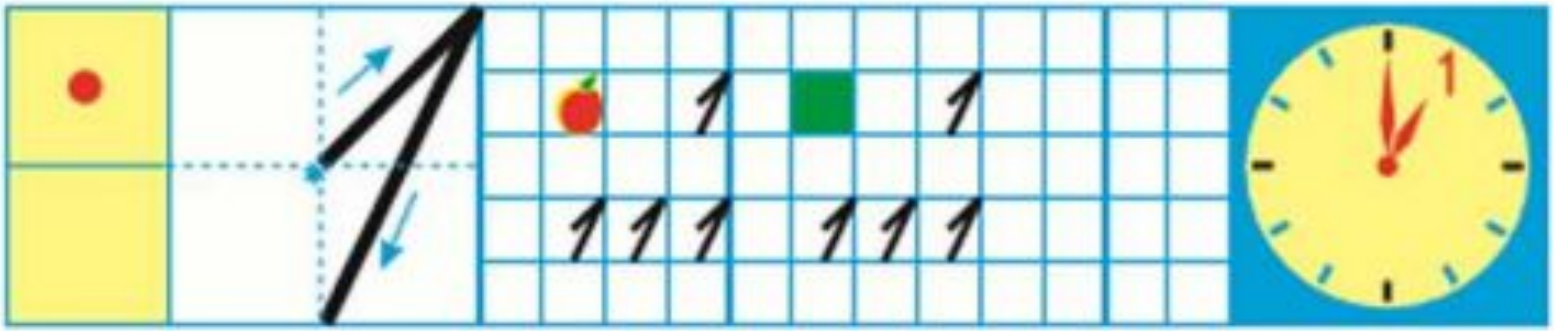

Сколько нарисовано яблок? квадратов? точек? Какое время показывают часы? Какой *цифрой* это обозначают? Научись её писать.

Рисовал я единицу,
Получилась – ну и ну!
Настоящая ракета
Для полета на Луну.

1

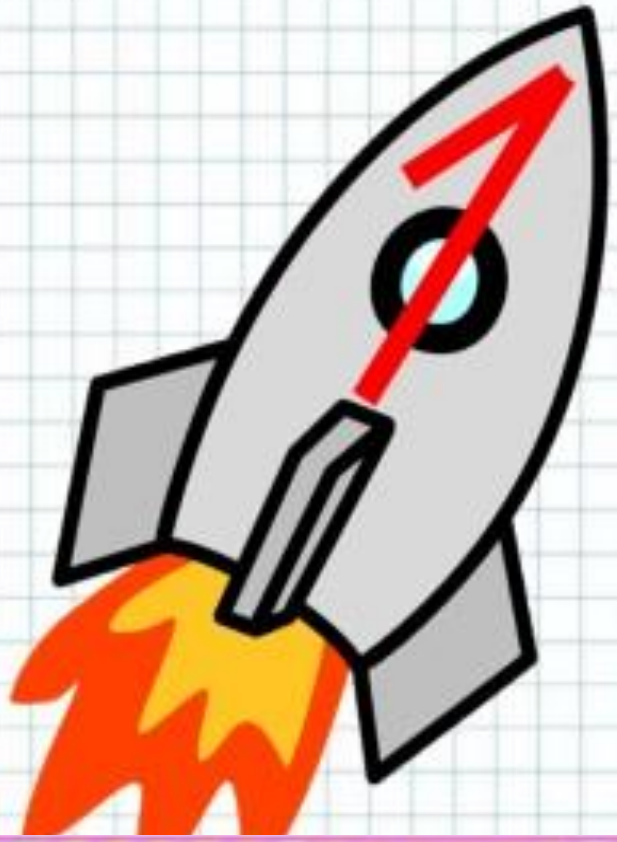

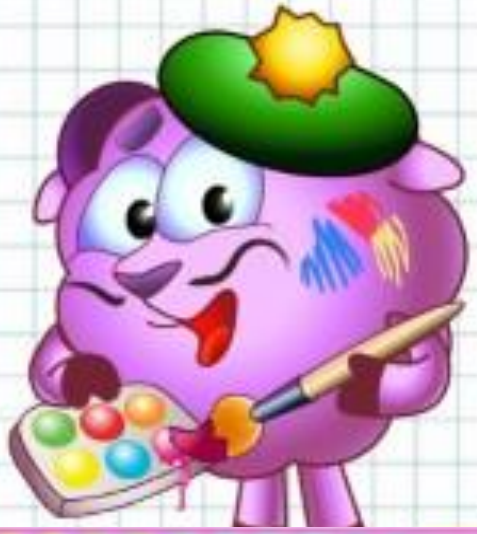

Нарисуй портрет единицы

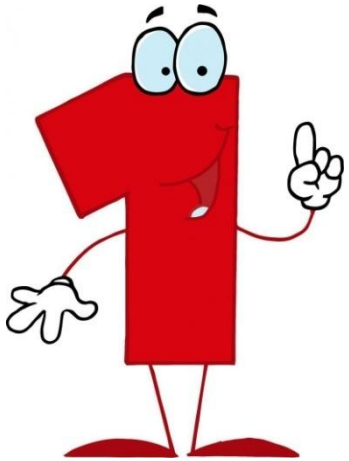

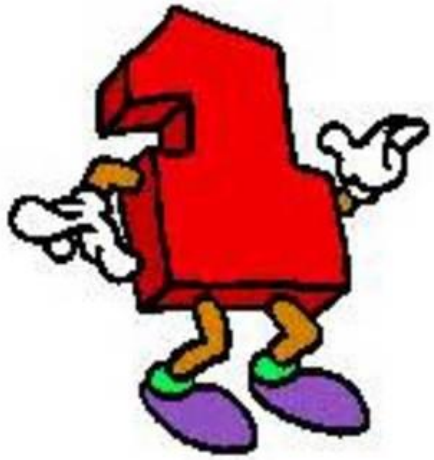

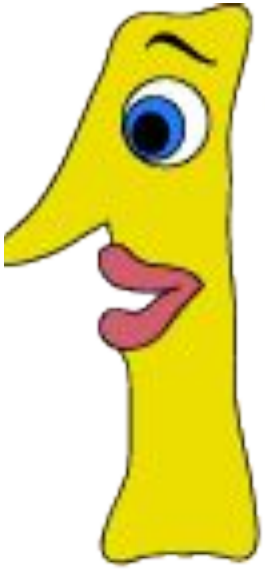

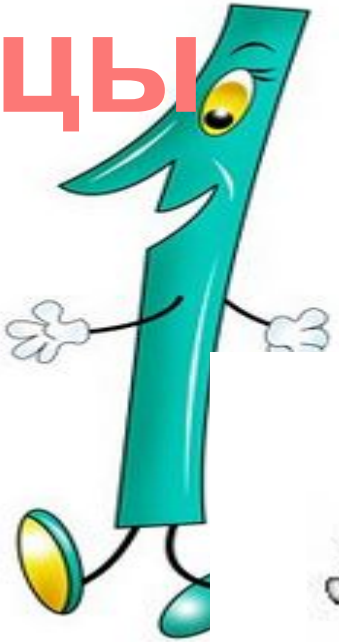

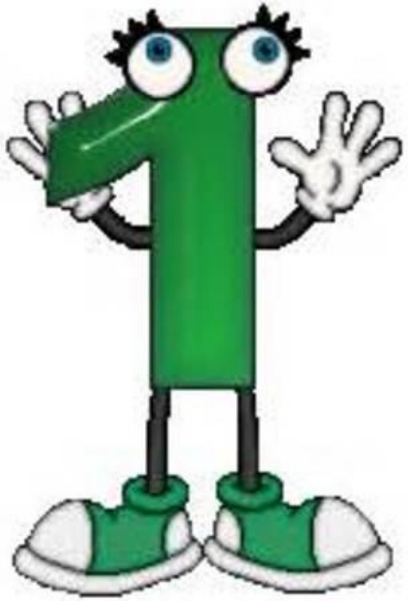

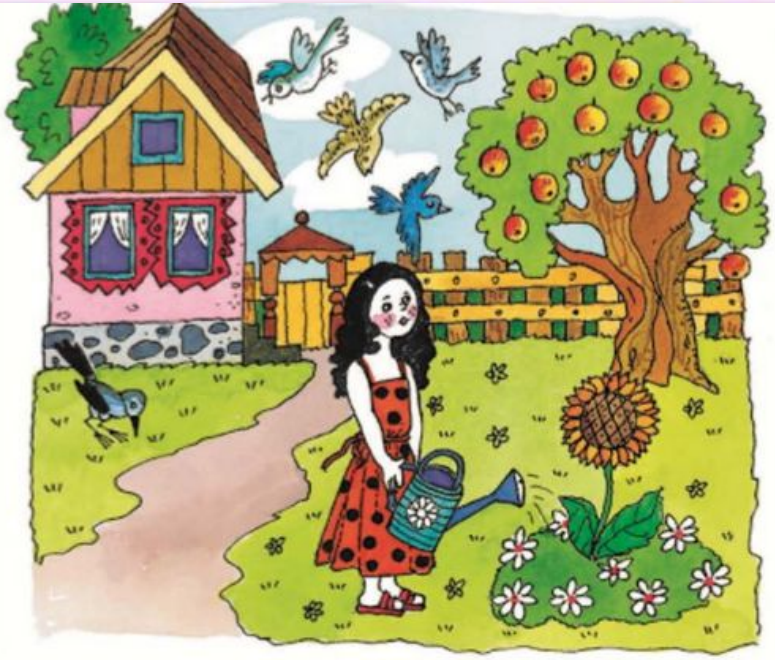

О чём можно сказать *много*?
О чём можно сказать *один*? *одна*? *одно*?

Определи по рисунку, кто с каким клубком играет, если у 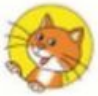 и 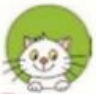 клубки одинакового цвета, а у 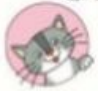 и 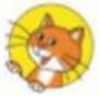 — одинакового размера.

Закончи рассуждения: 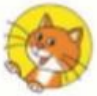 и 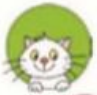 играют с клубками синего цвета, значит, 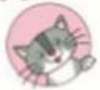 ... .

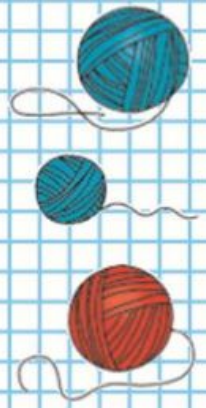

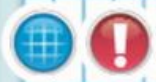

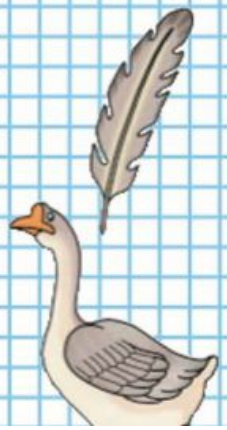

СИДИ ПРАВИЛЬНО

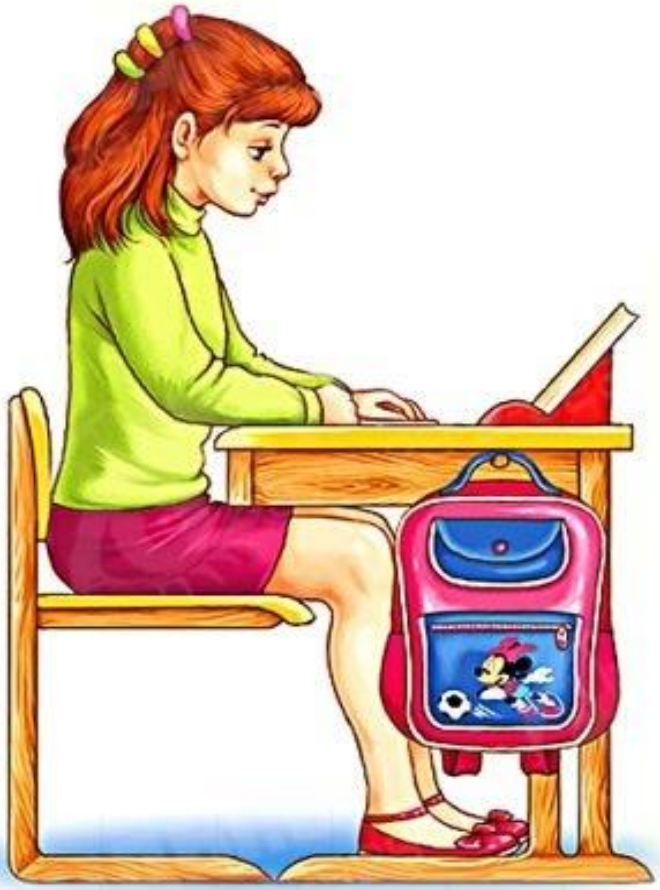

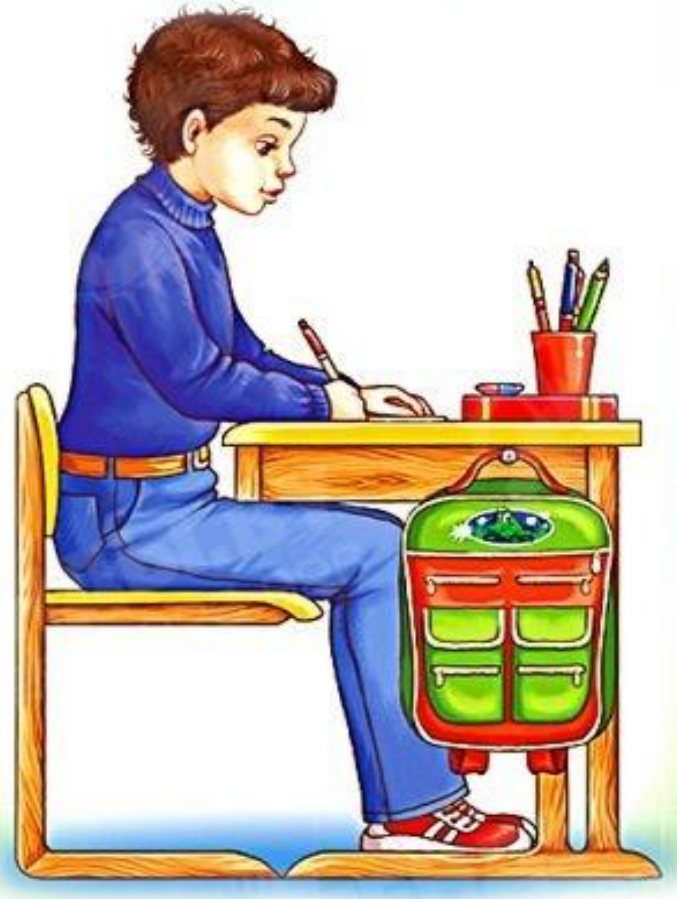

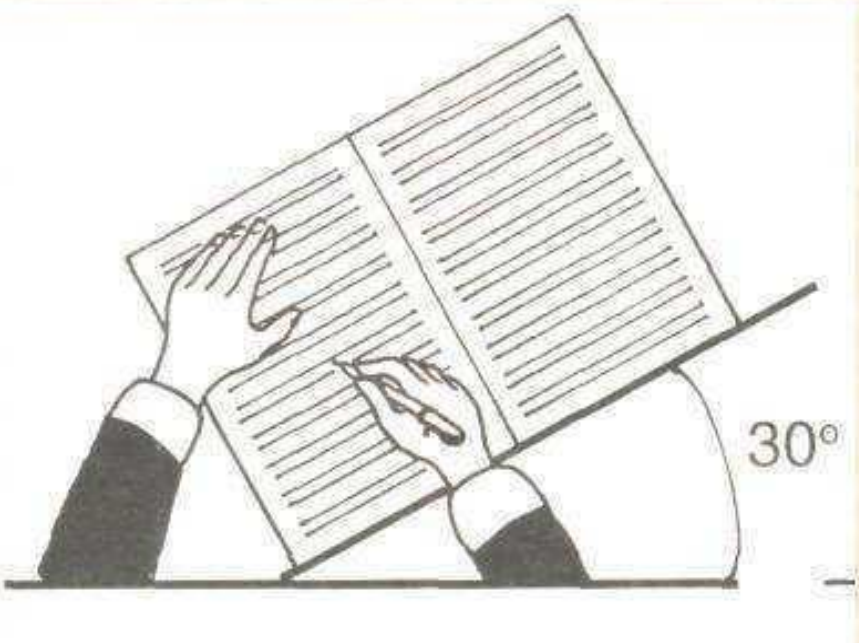

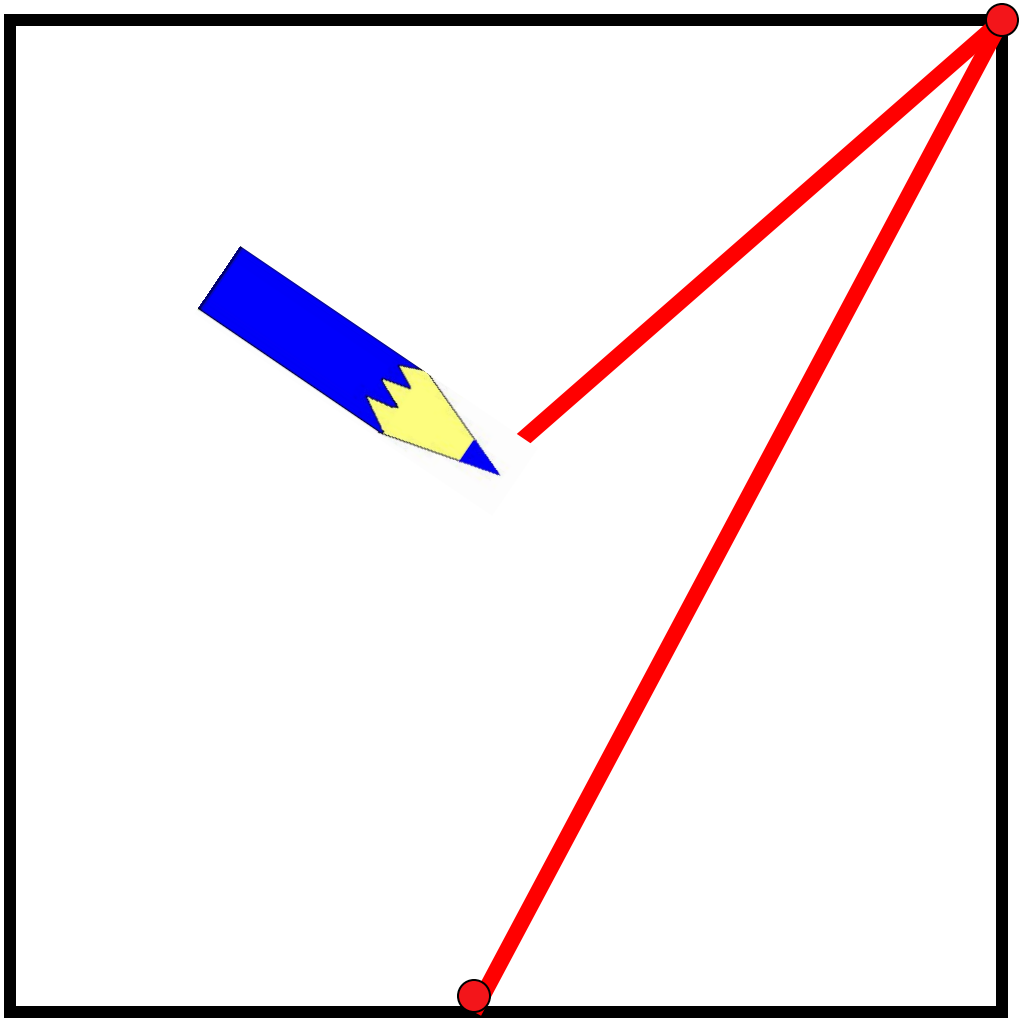

Я тетрадочку открою
И как надо положу!
Я друзья от вас не скрою:
Ручку я вот так держу!
Сяду прямо, не согнусь,
За работу я возьмусь

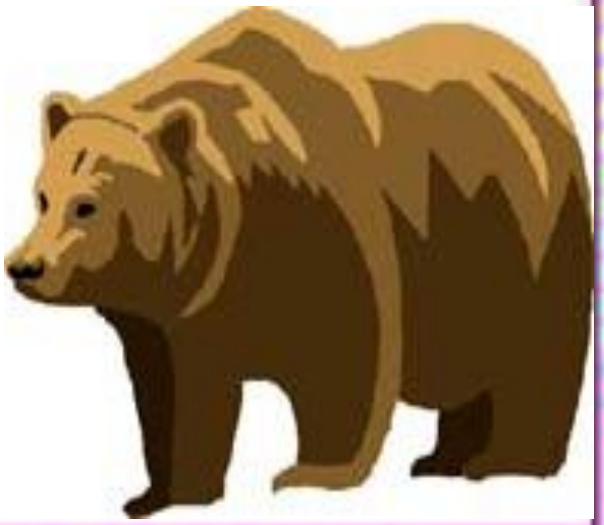

Это - цифра единица.
Первой быть она
стремится!
Всех прямее и ровней,
Остальные все - за ней!

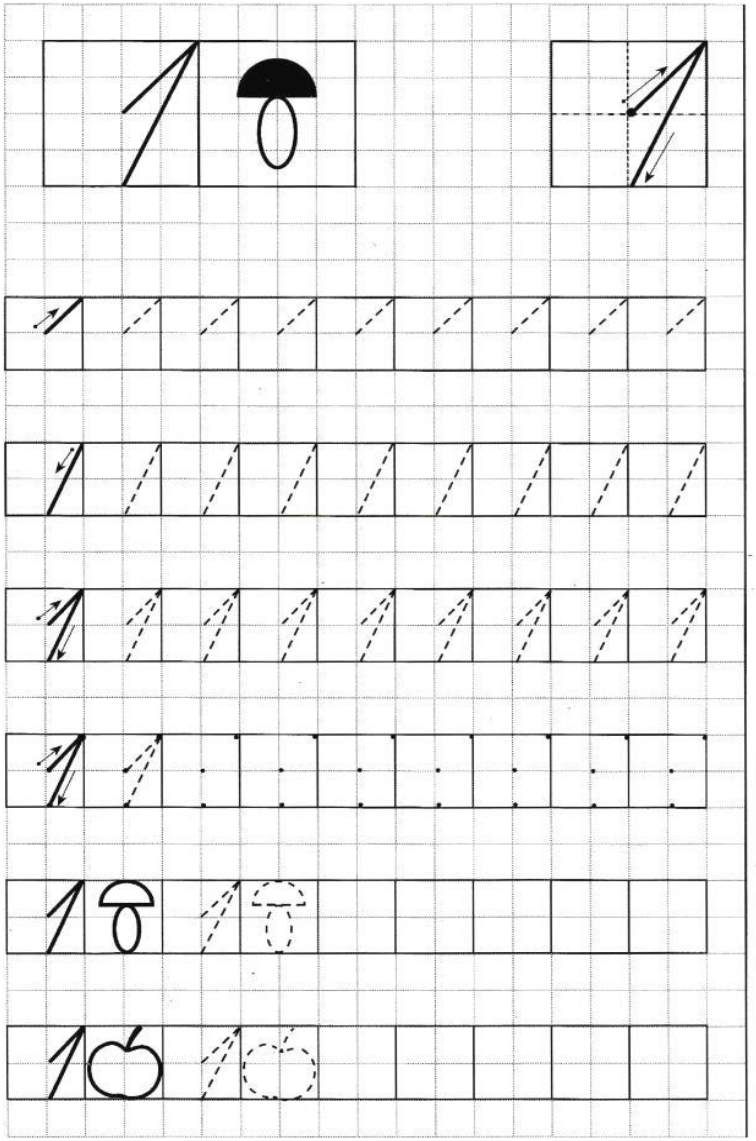

В правый верхний уголок
Карандаш веди, дружок,

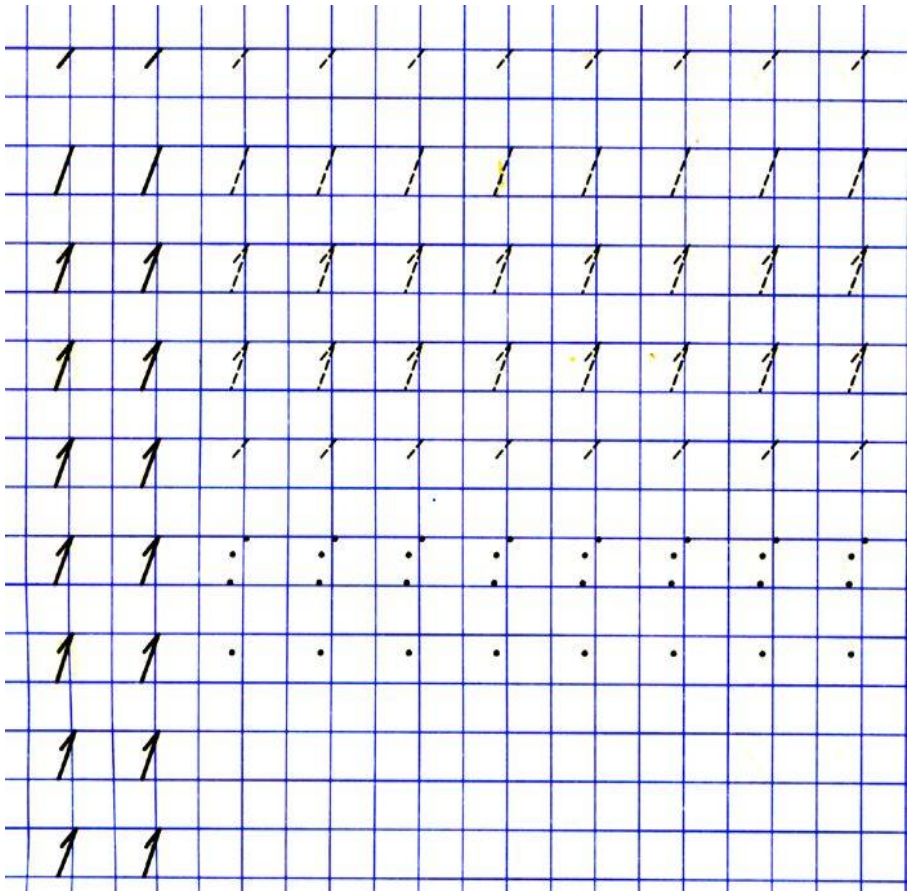

А затем - левее, вниз:
Вот - одна из единиц!

Много. Один. 1 2

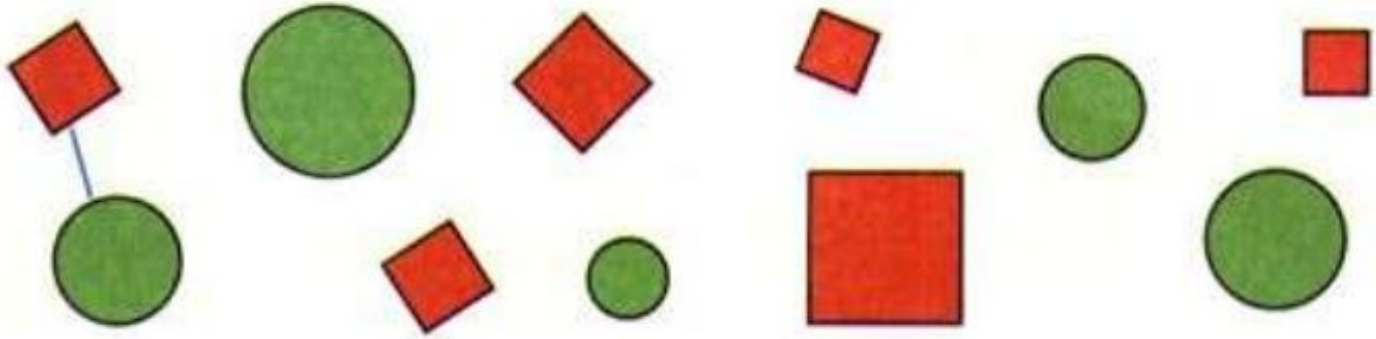

- Образуй пары: круг — квадрат.

Чего больше? Закрась ответ: ■ или ○.
На сколько больше? На 1.

- 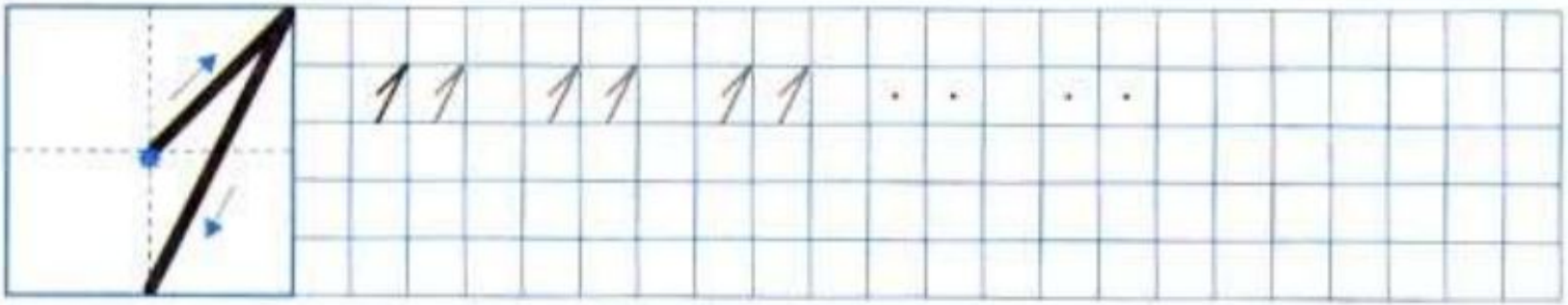

Рефлексия

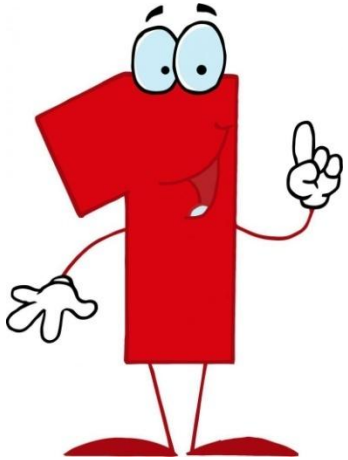

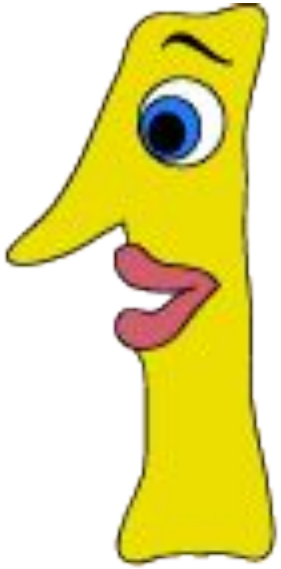

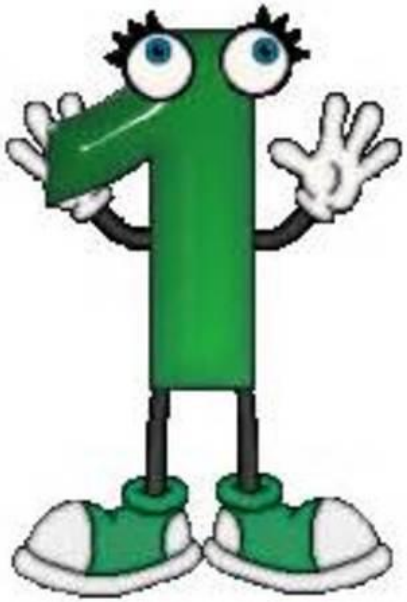