МАТЕМАТИКА
2 класс

- Путешествие в сказку

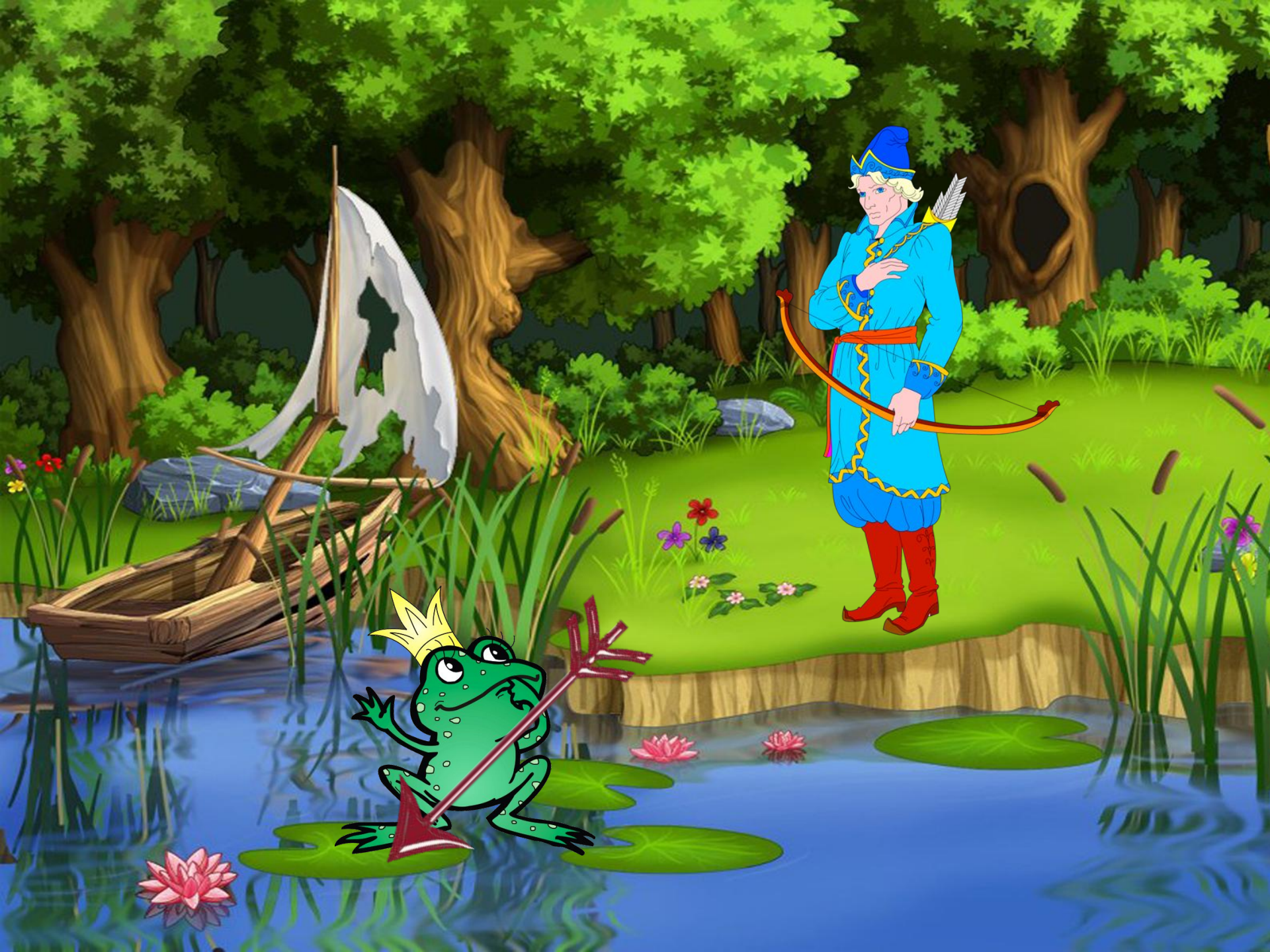

1

3

4

2

5

Составьте задачу

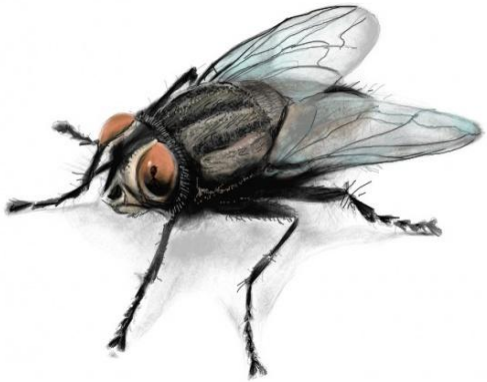

- 13 штук

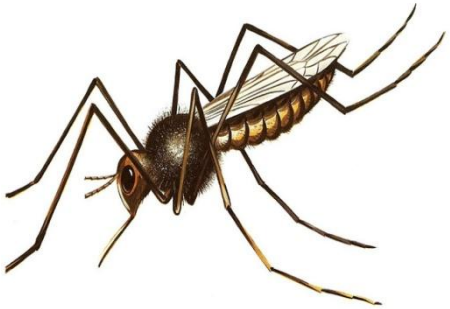

- ?на 3 меньше

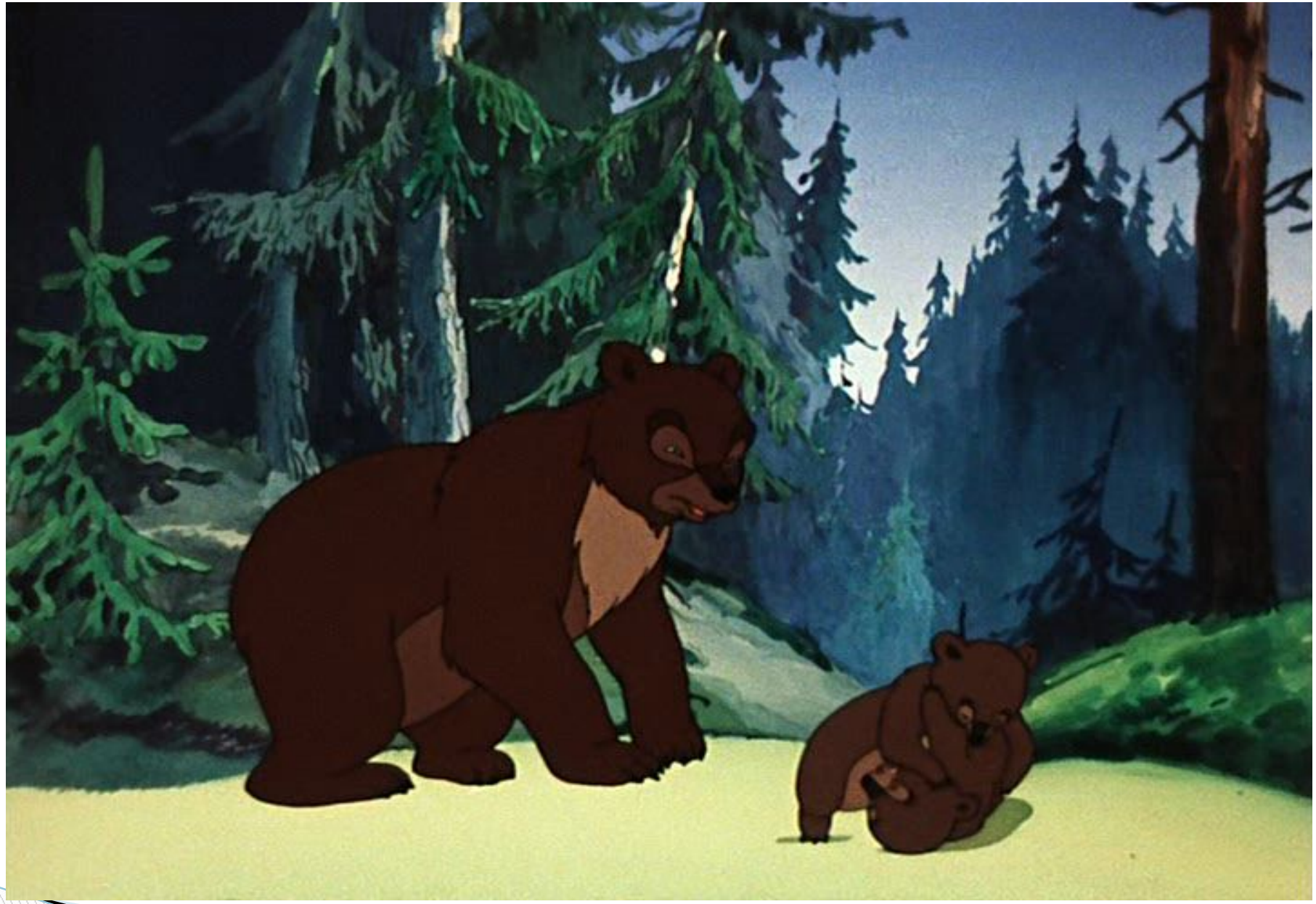

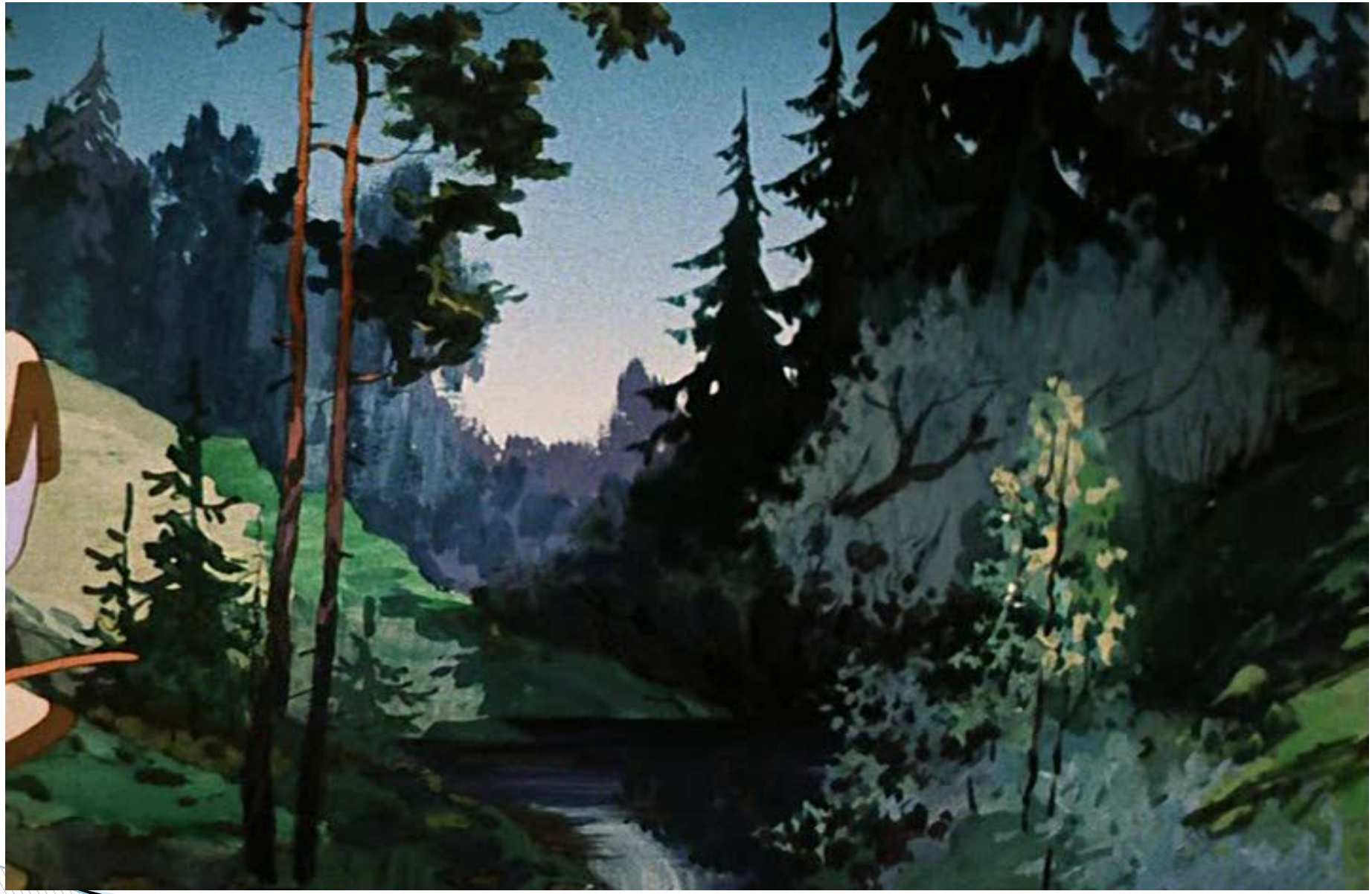

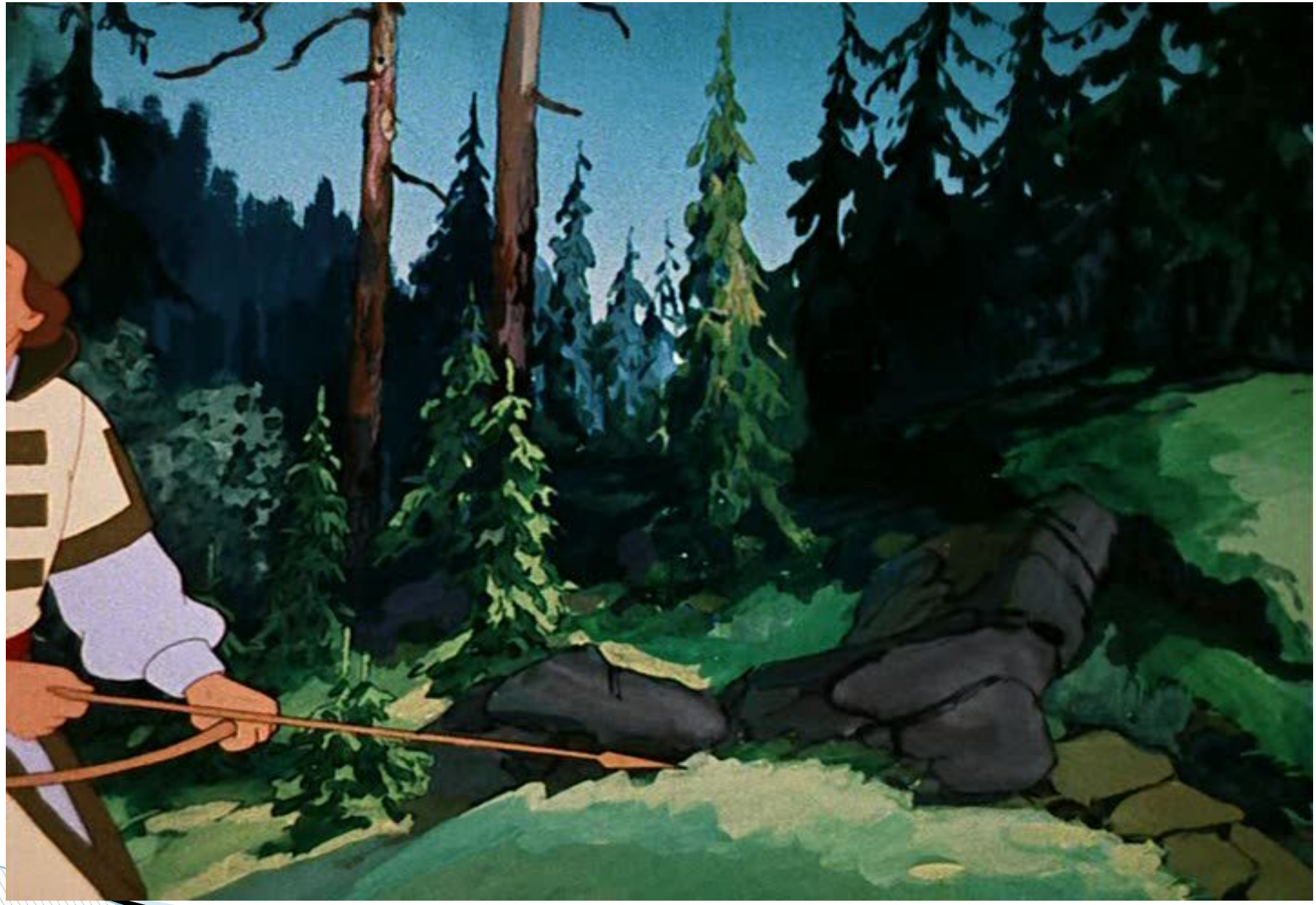

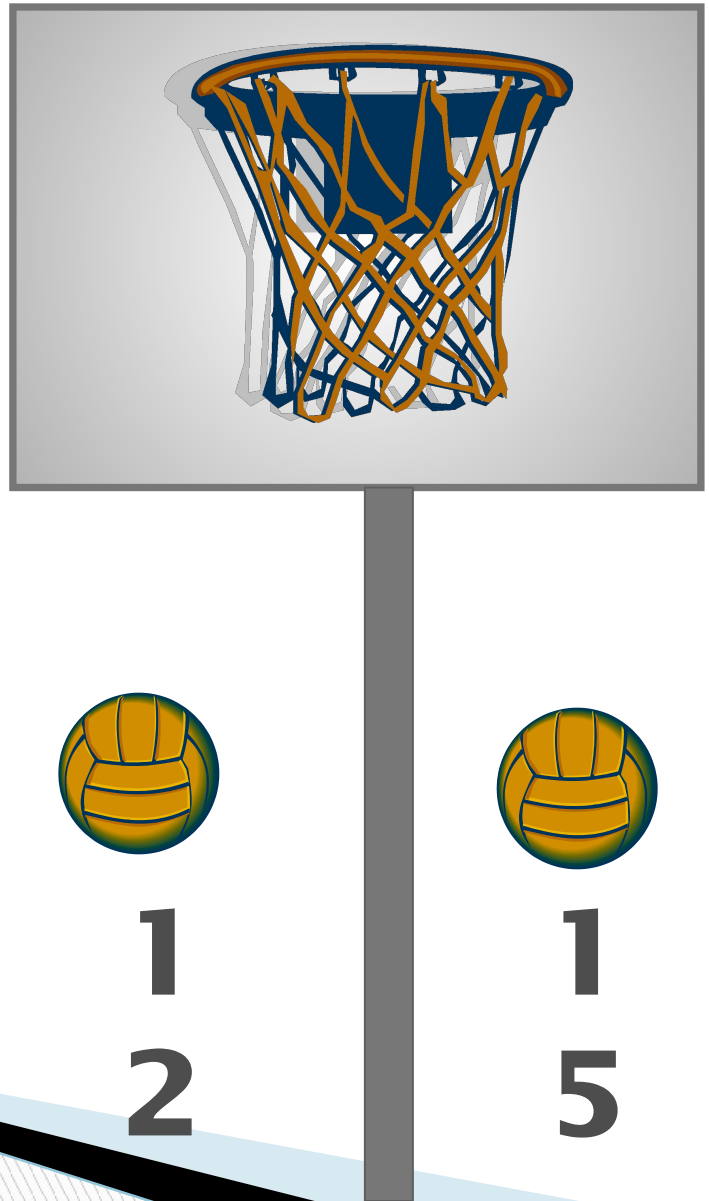

13
уменьши
на 1

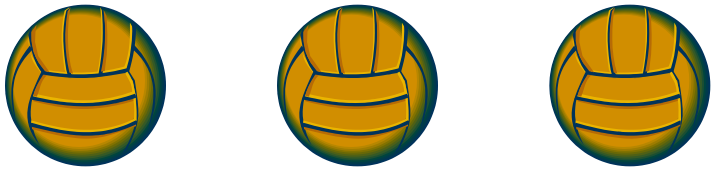

14
уменьши
на 4

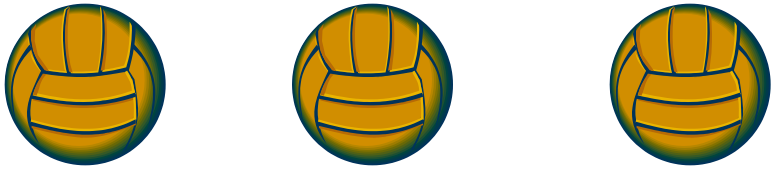

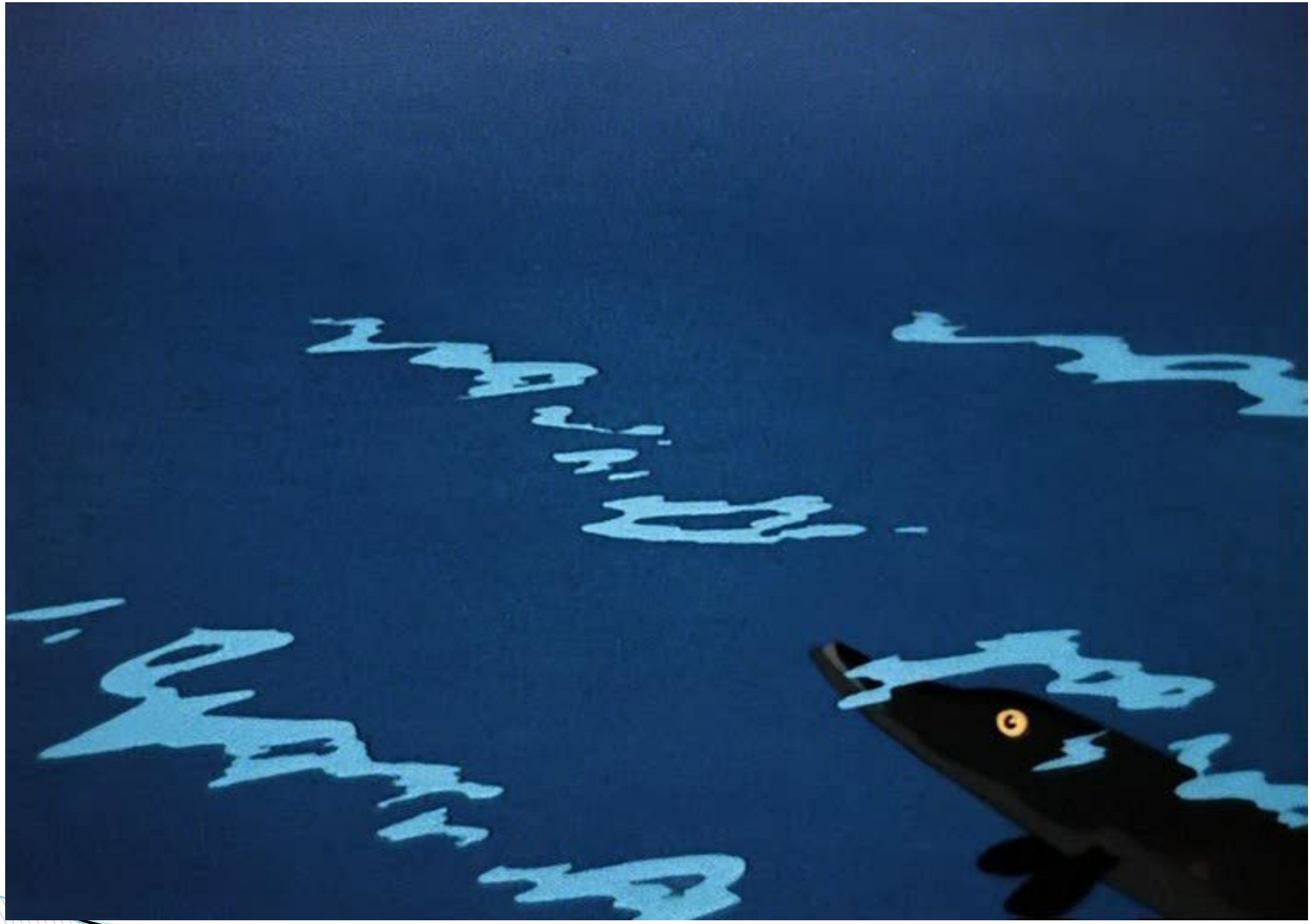

1 1 1
4 6 2

1 1 1
5 3 0

ЗАДАЧА

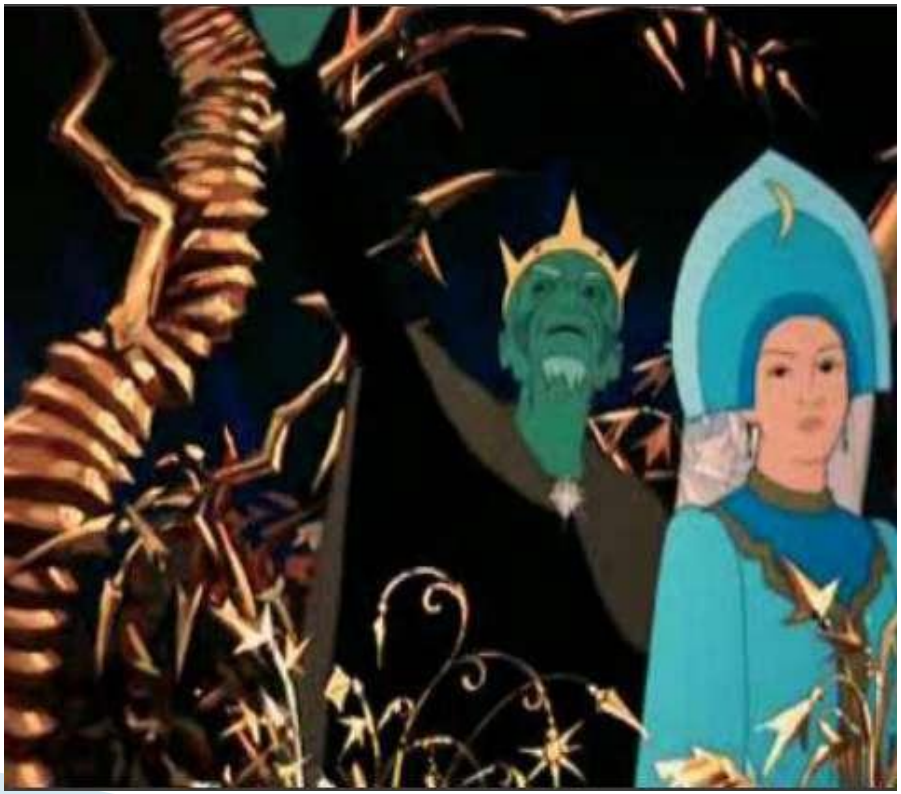

- На волшебной яблоне росло 18 золотых яблок, а серебряных – на 8 яблок меньше. Сколько серебряных яблок росло на волшебной яблоне?