РАССТАВЬТЕ ЧИСЛА В ПОРЯДКЕ ВОЗРАСТАНИЯ

1 2 3 4 5 6 7 8 9 10

и 0

повторение

Где работают дружно
Считают умело,
Там и сказке можно
Появиться смело.

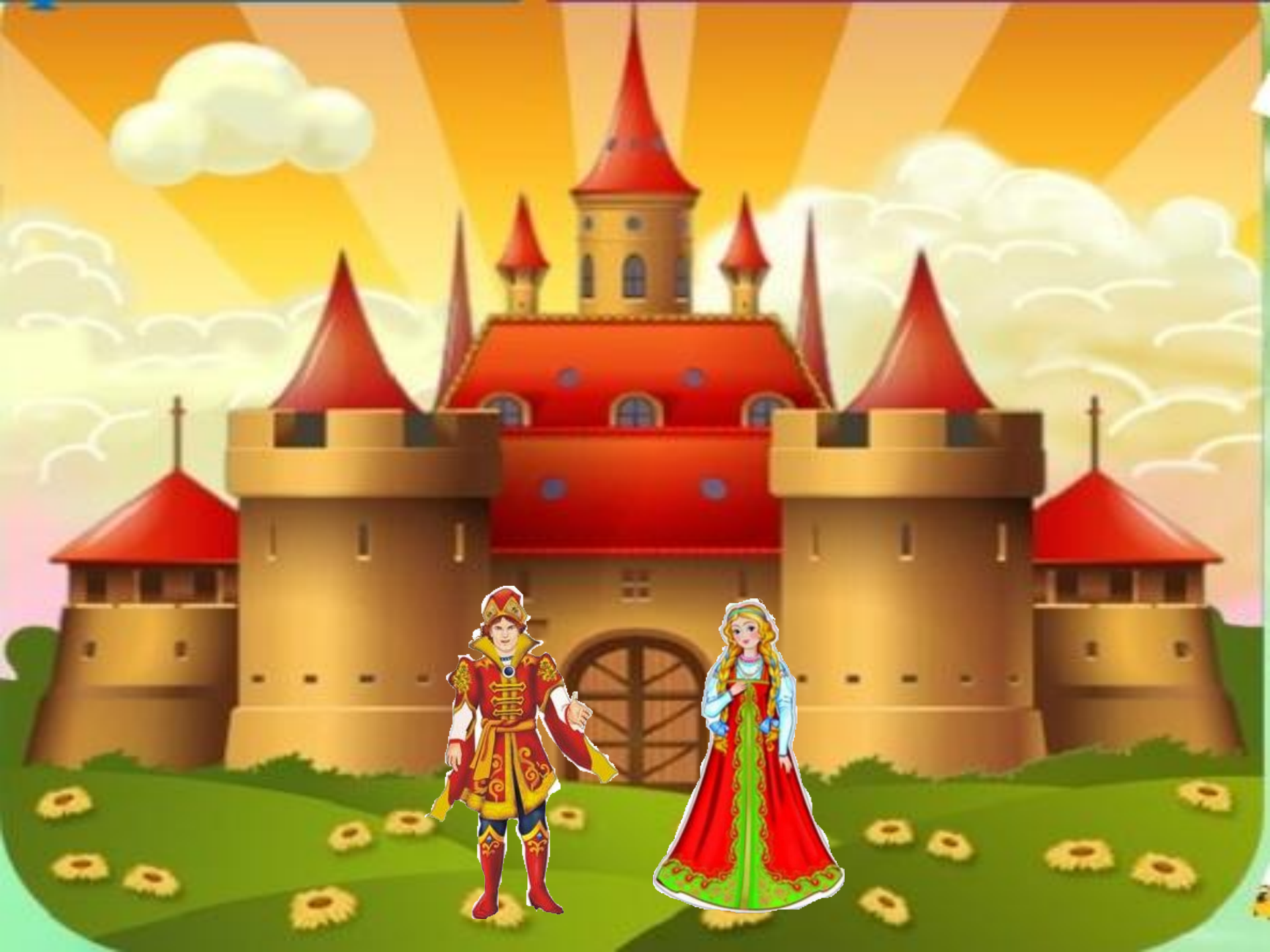

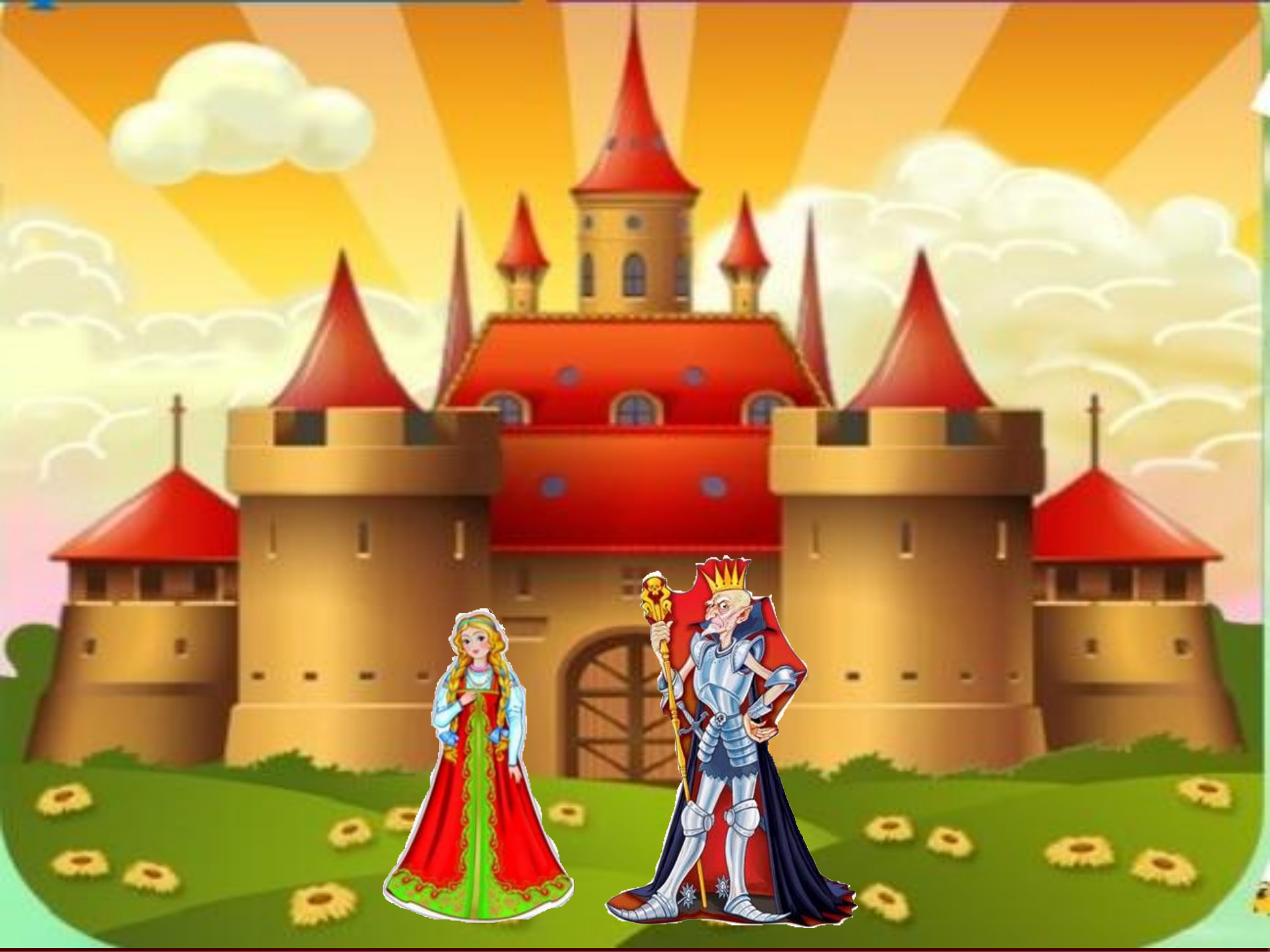

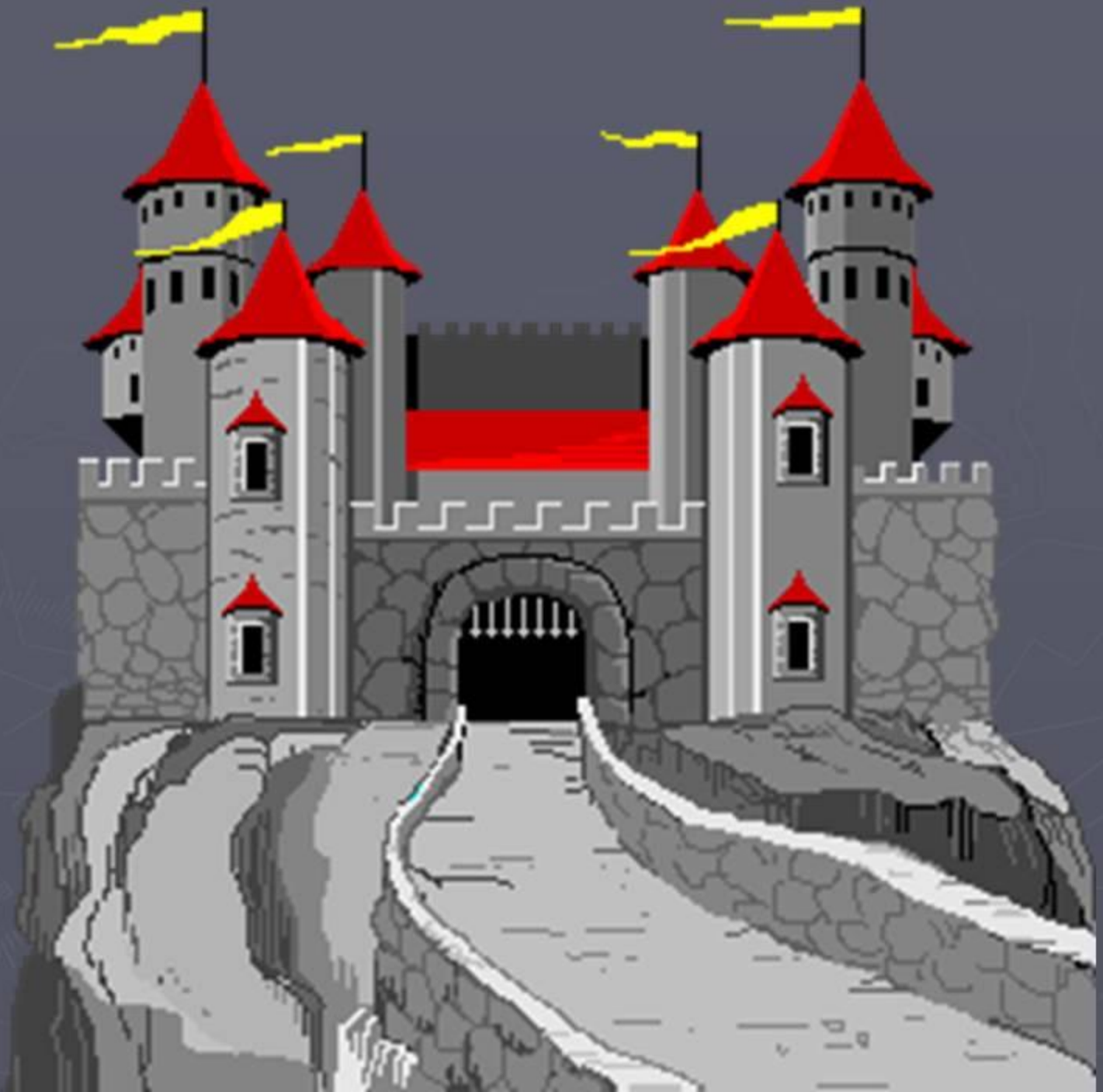

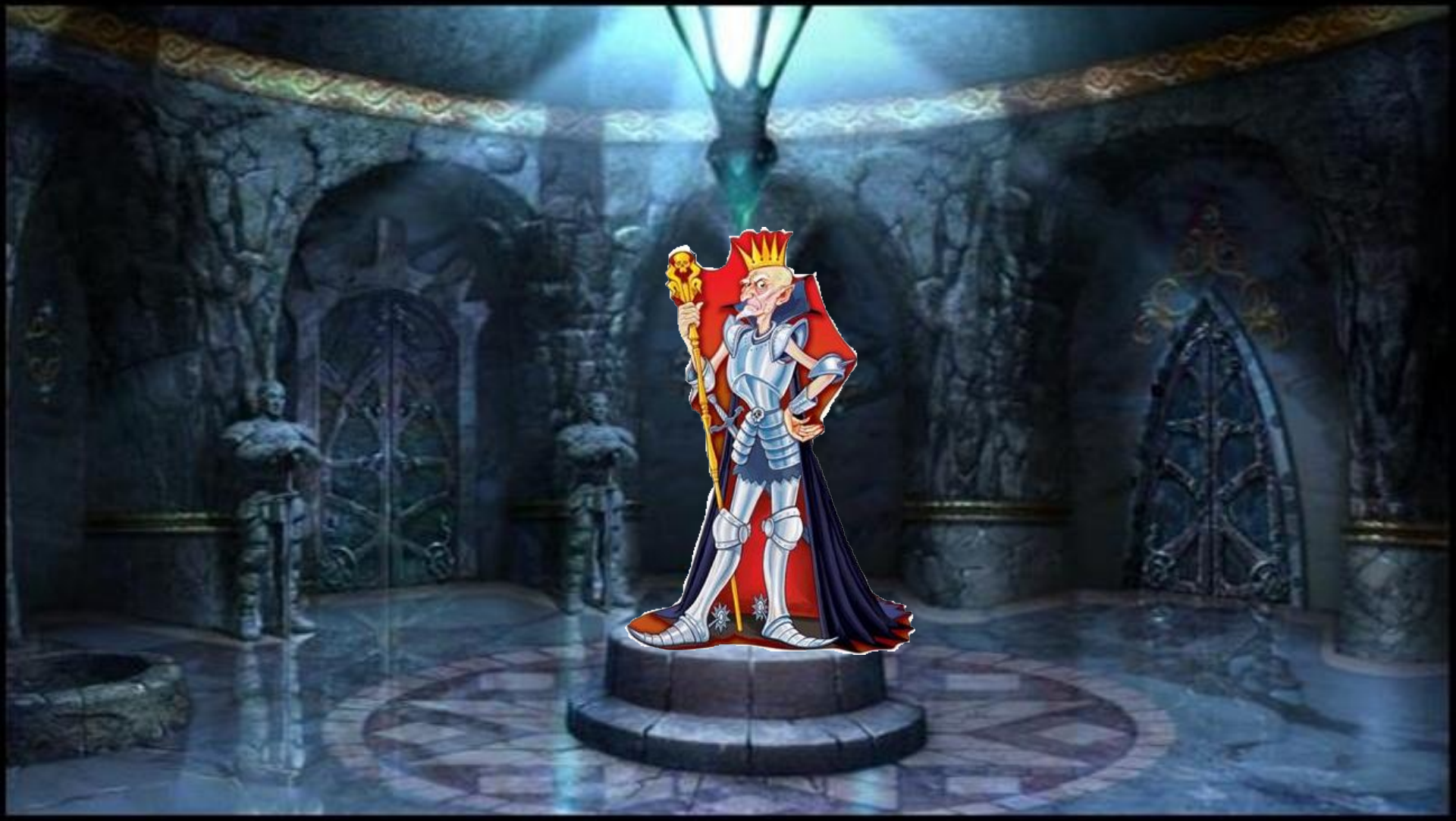

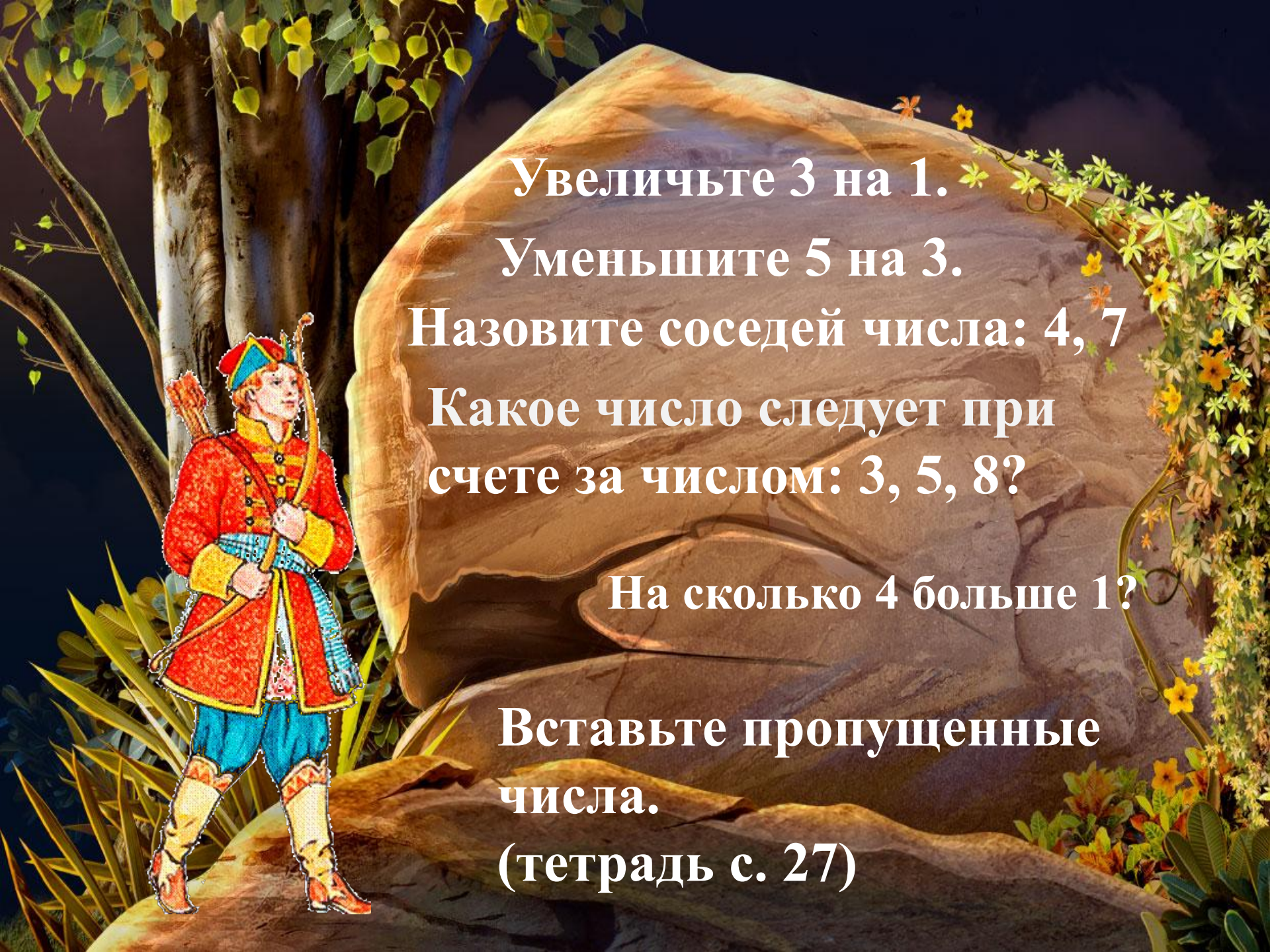

Увеличьте 3 на 1.

Уменьшите 5 на 3.

Назовите соседей числа: 4, 7

Какое число следует при счете за числом: 3, 5, 8?

На сколько 4 больше 1?

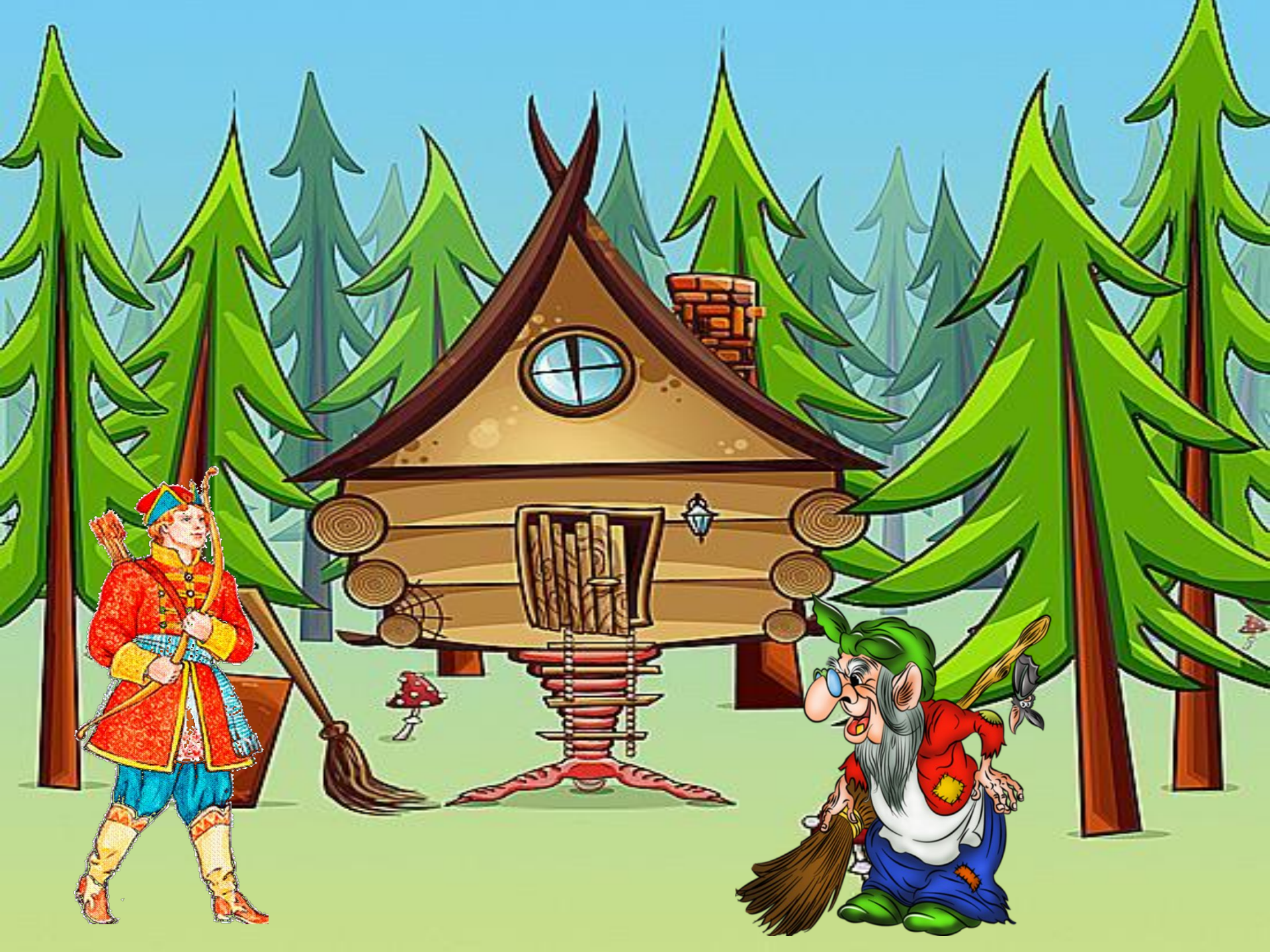

Вставьте пропущенные числа.
(тетрадь с. 27)

Проверь себя

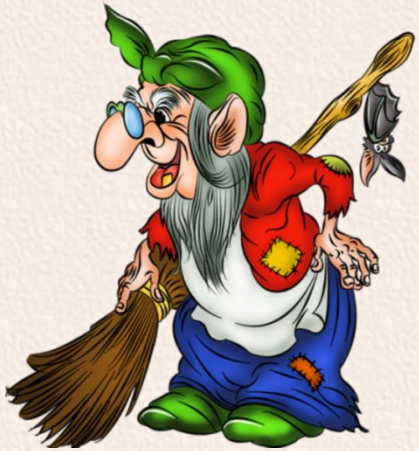

4 - 2	3 + 1	6 - 1
5 - 1	5 - 4	1 + 3
2 + 1	2 + 2	3 - 2

1 + 4	3 + 1	4 + 1
5 - 3	3 + 2	5 - 2
6 - 1	4 - 3	2 + 3

7	+	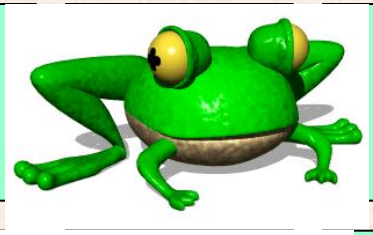	=	8
6	-	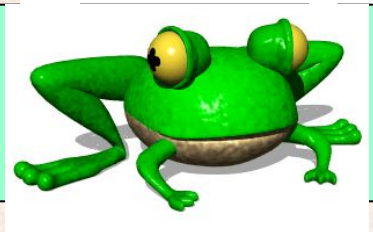	=	5
9	+	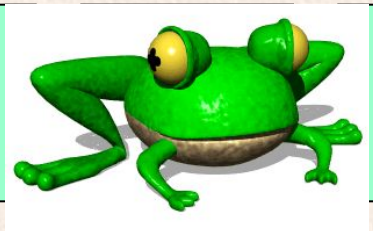	=	9
8	-	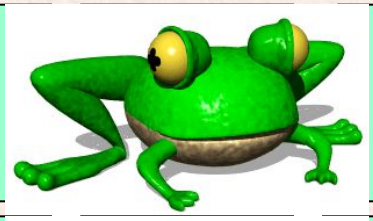	=	8
5	-	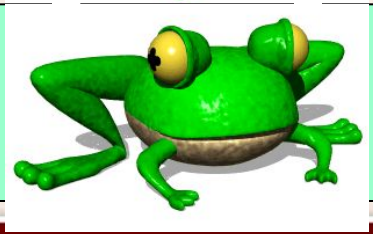	=	3

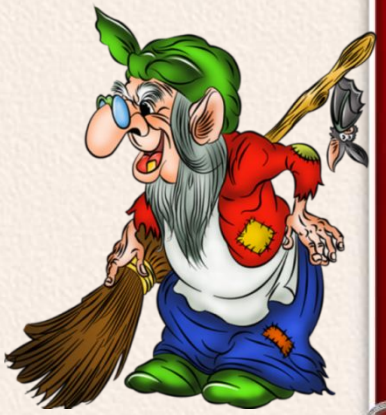

Как одним словом назвать все фигуры на чертеже?

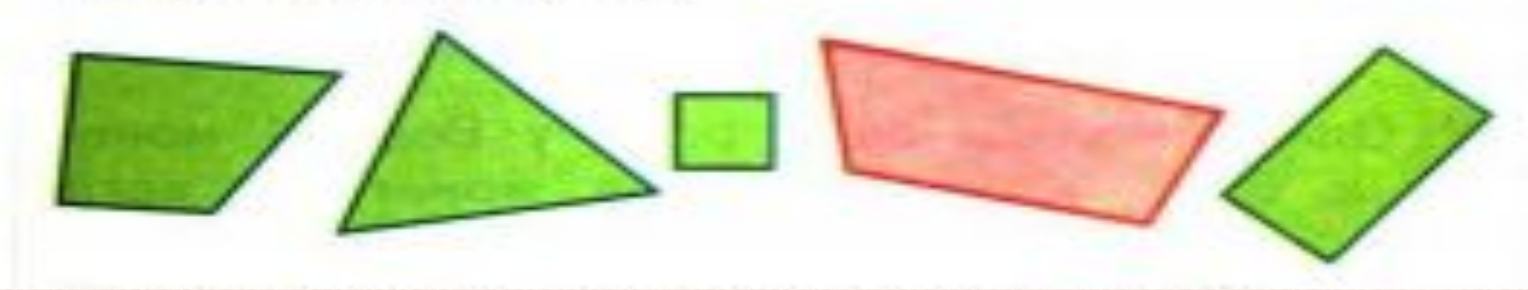

Какая фигура лишняя?

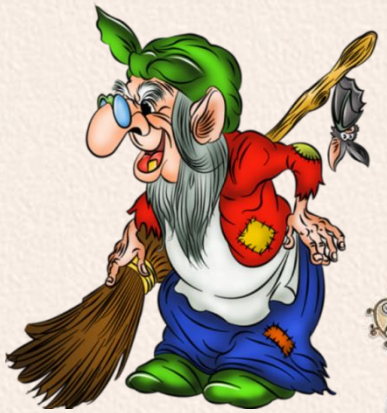

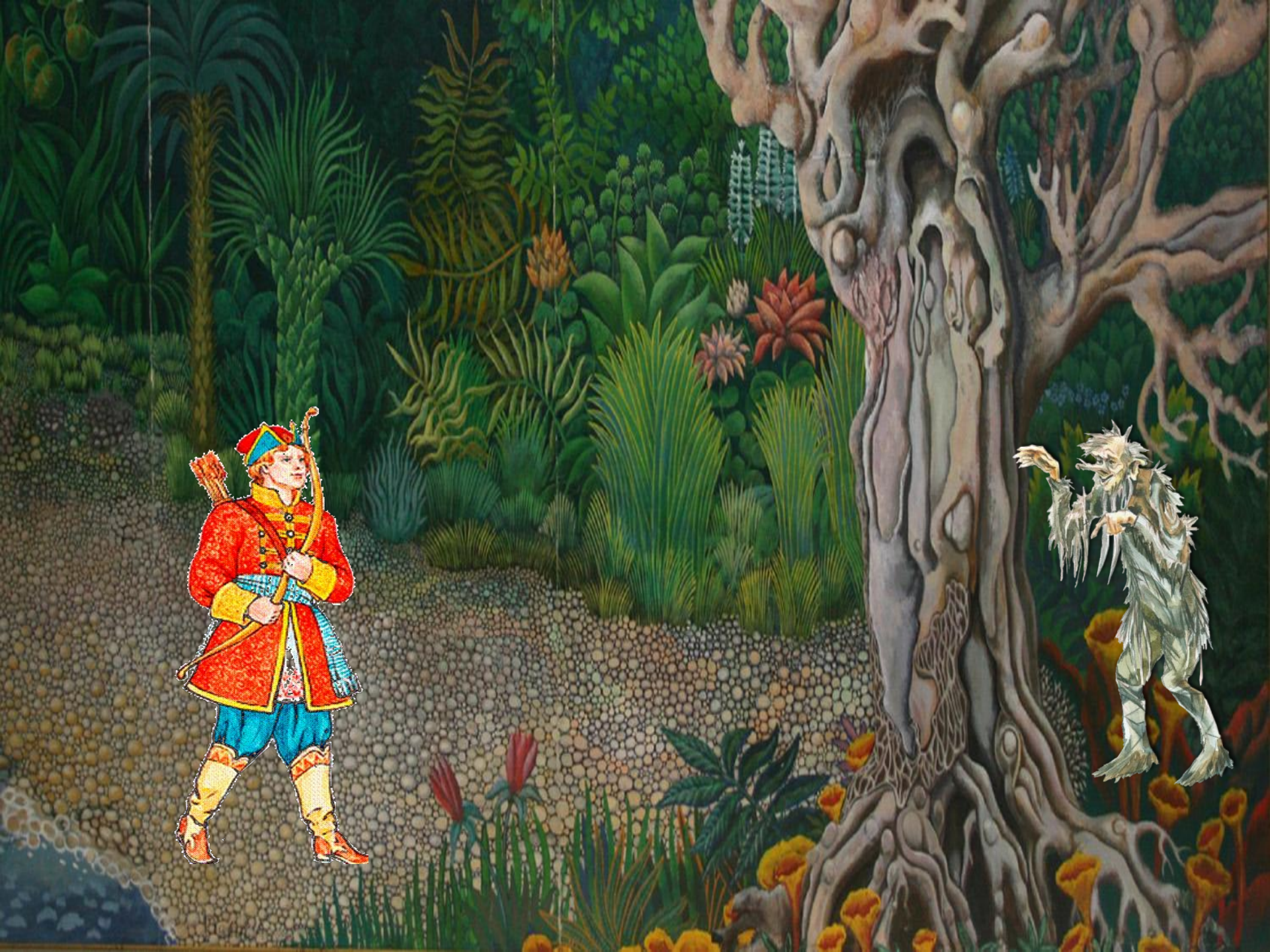

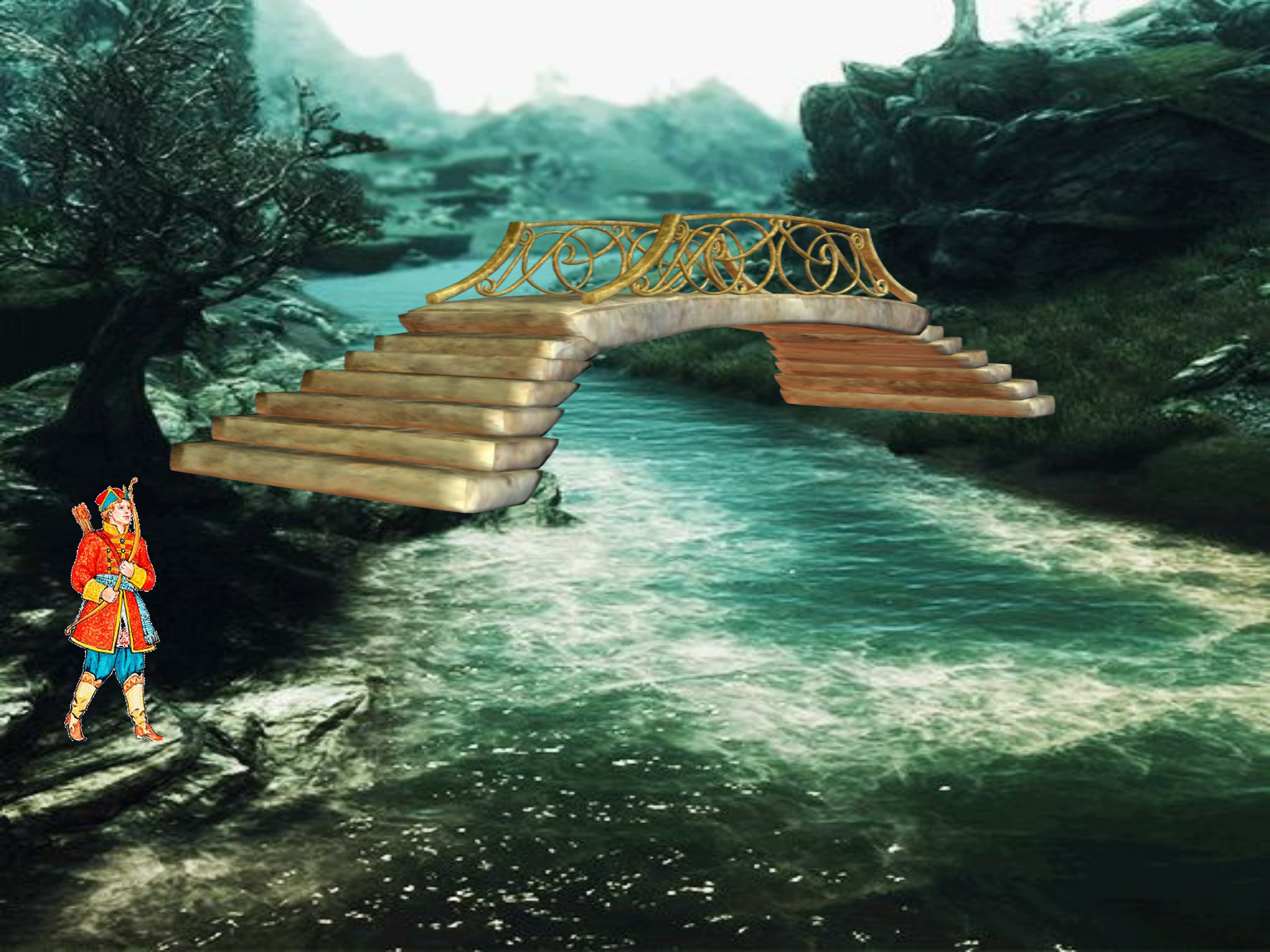

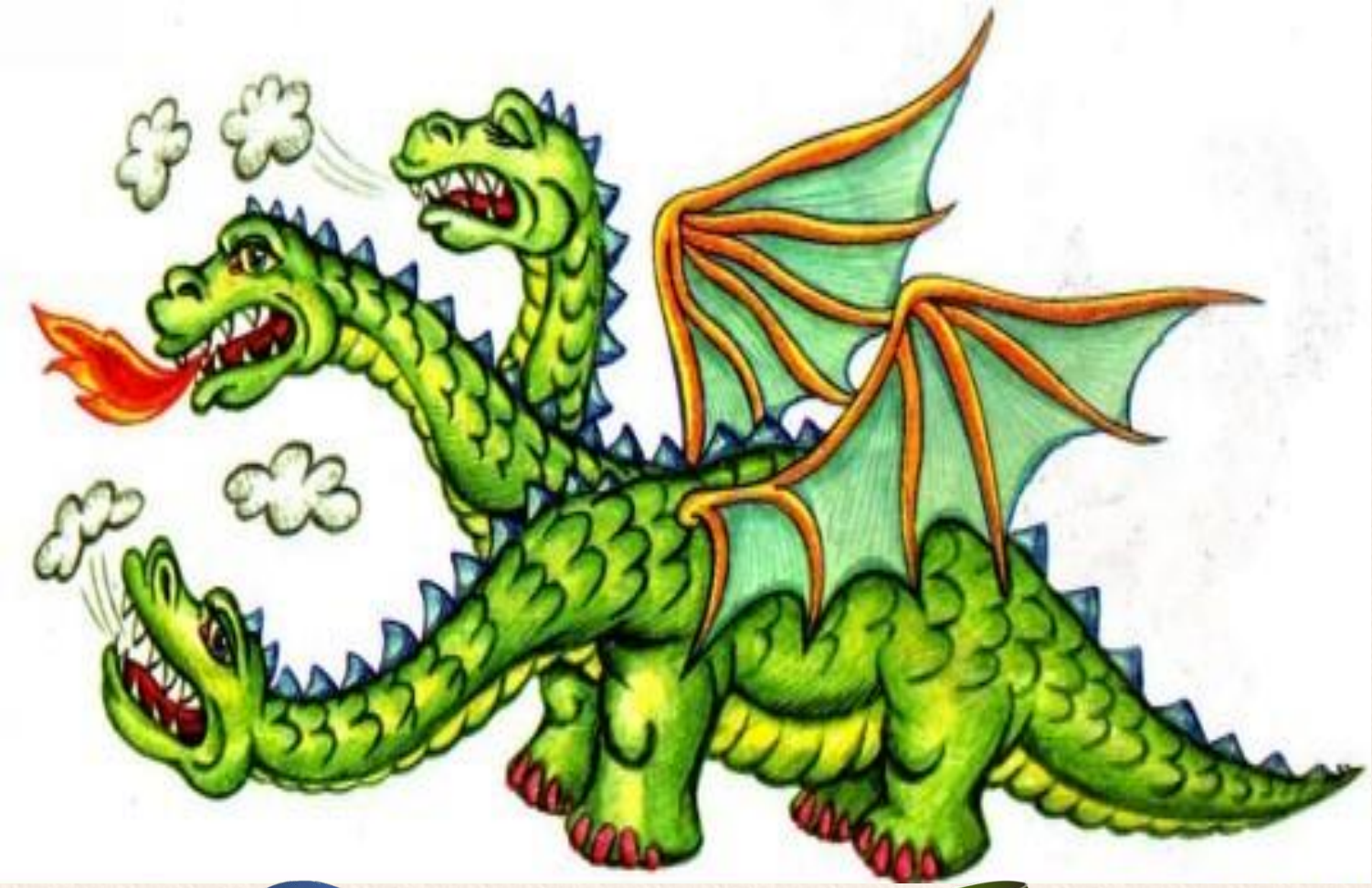

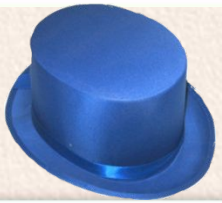

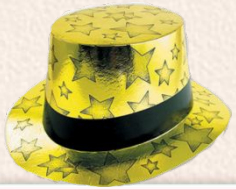

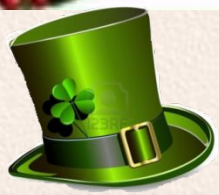

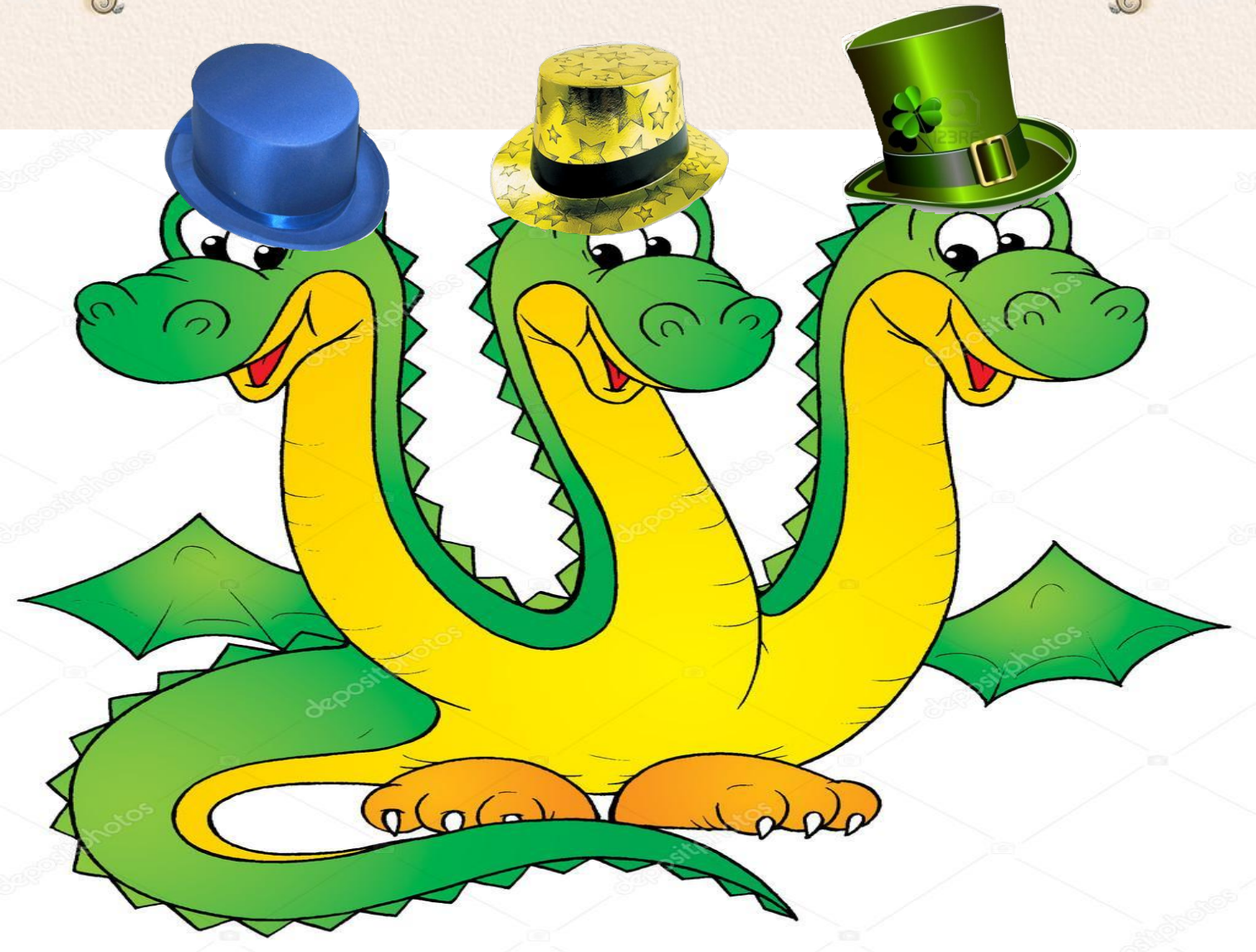

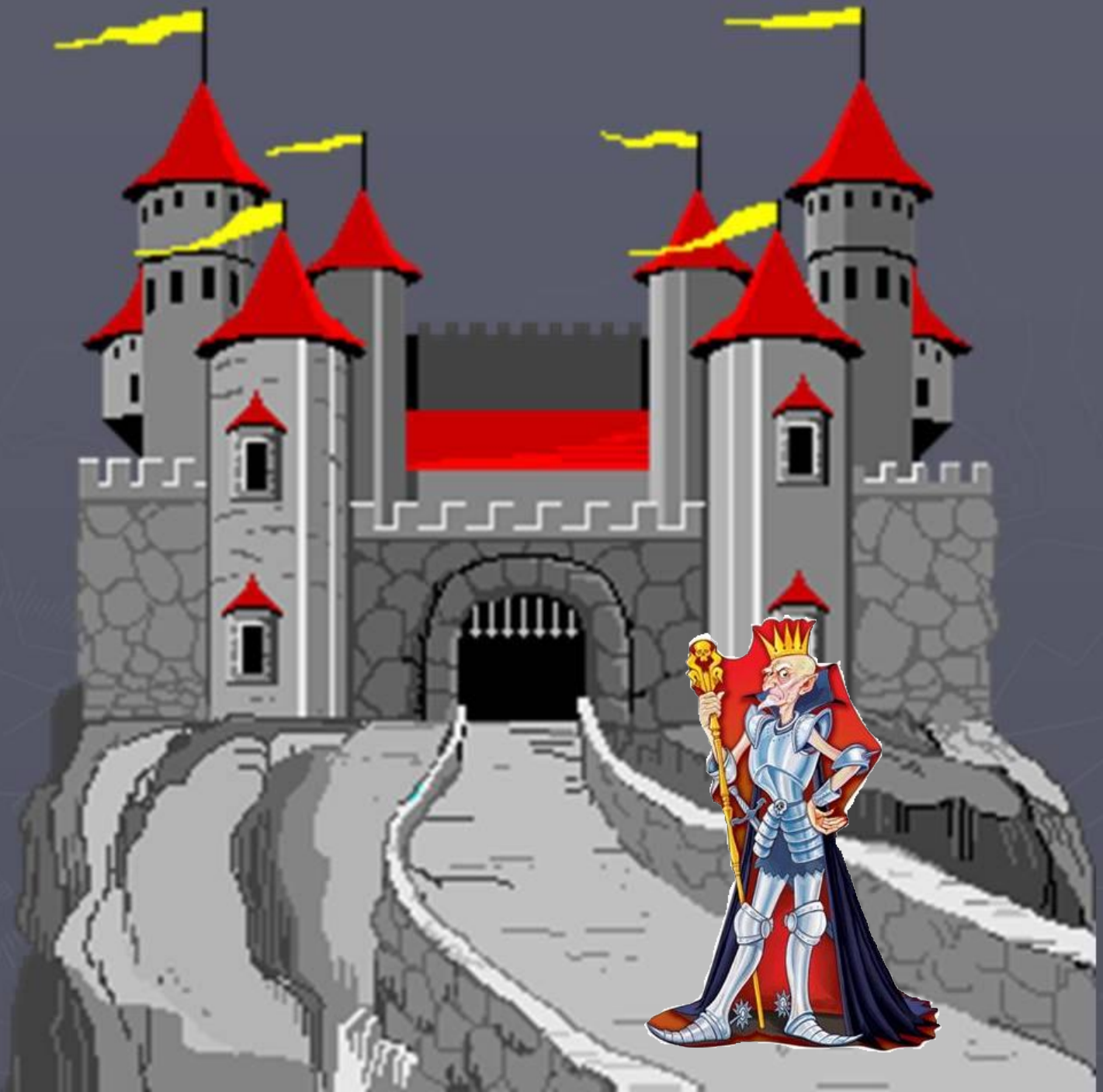

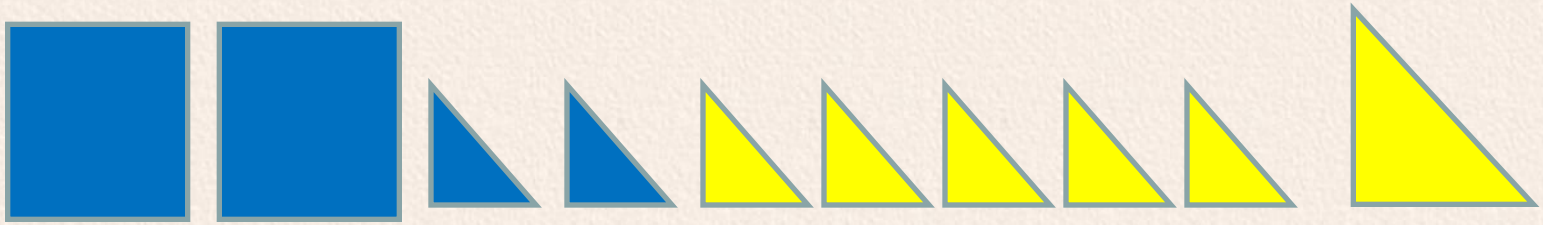

4 + 6	2 + 8	3 + 7
С + Ж	К + Т	Б + М

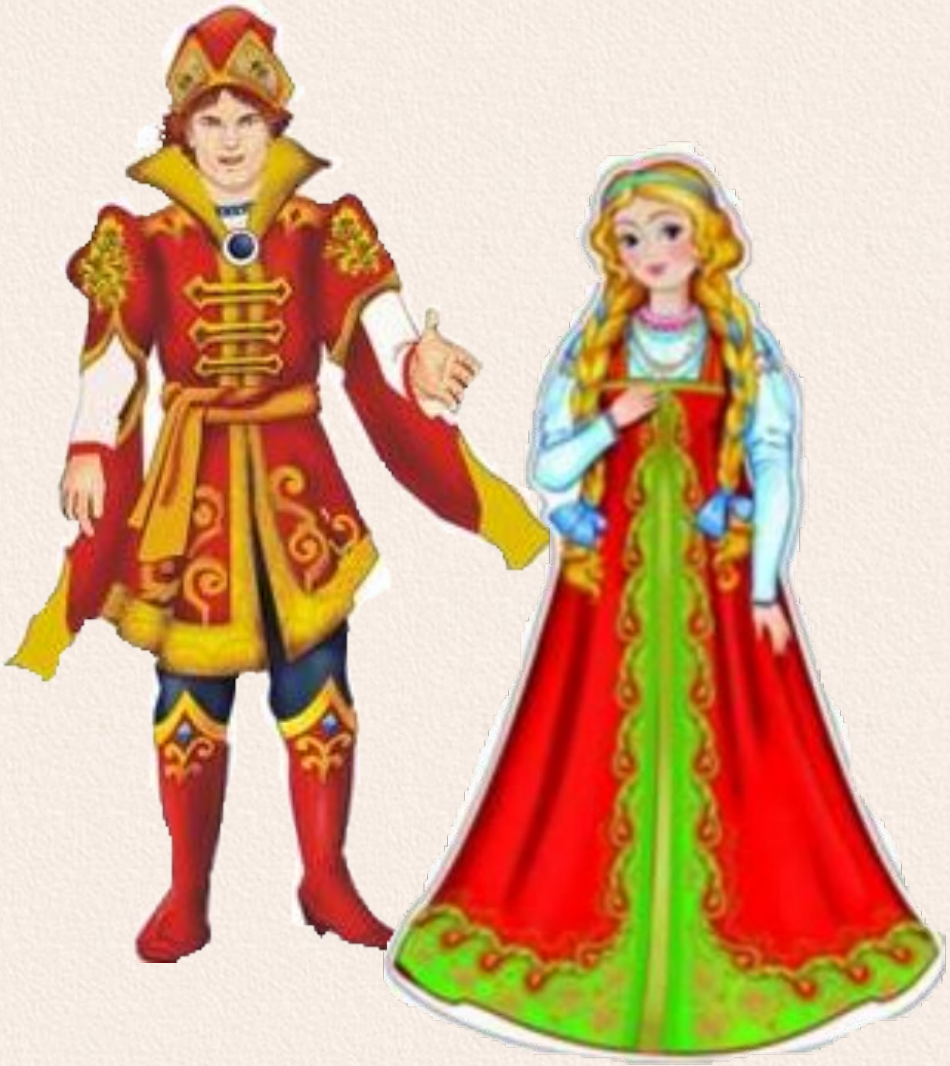

Презентацию подготовила
учитель начальных классов
МОУ – Ворошиловская СОШ
Максимова Светлана Ивановна

Источник шаблона
Сайт: http://pedsovet.su/