1 .12. 2016 г.

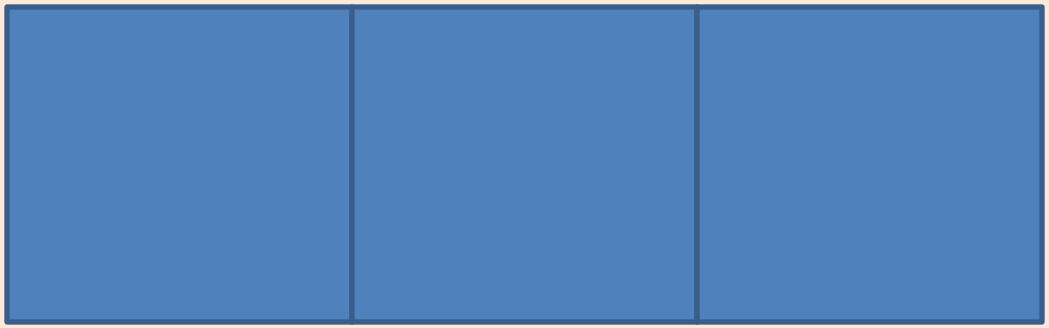

3 кв см

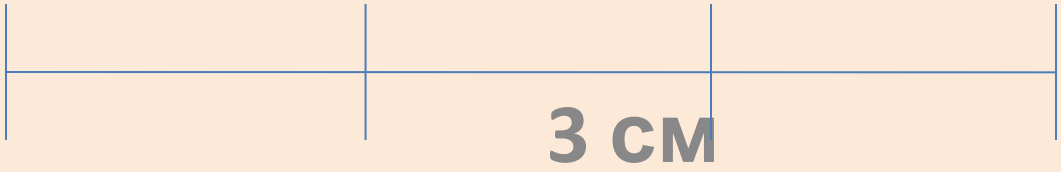

# Тема урока: Методика изучения площади геометрических фигур .

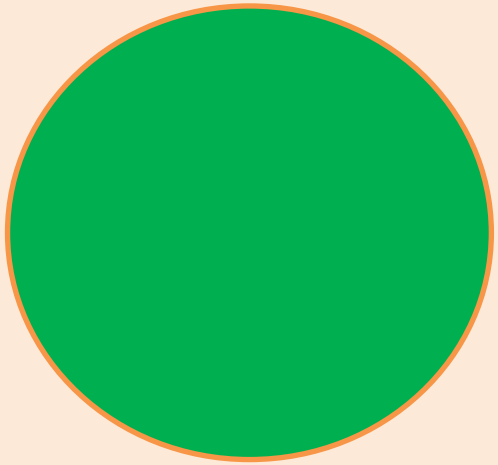

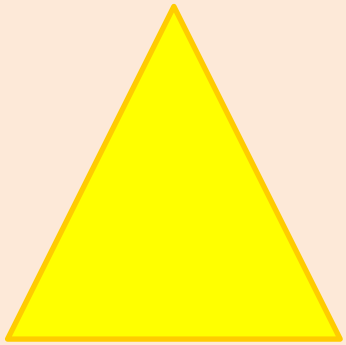

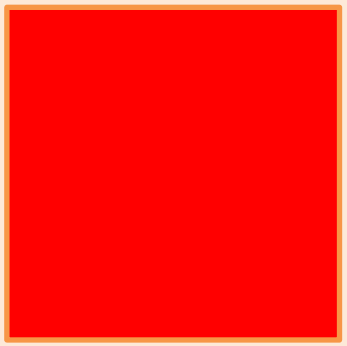

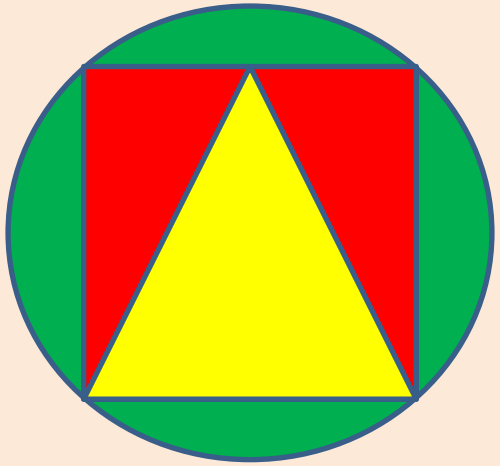

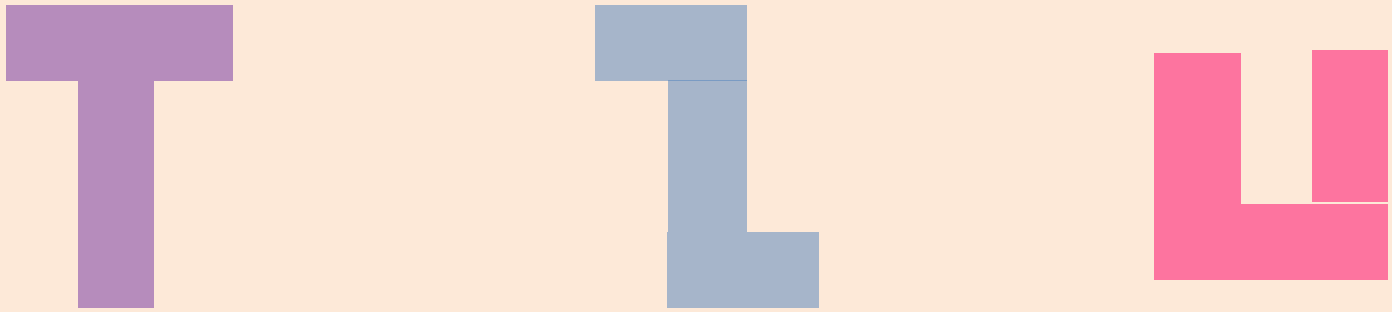

# *Площади каких фигур равны ?*

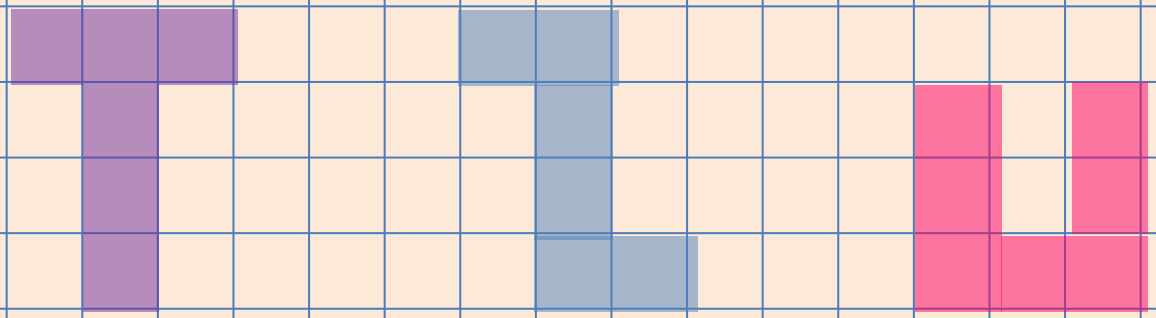

А Б

В

А и

Б

## Задание 1

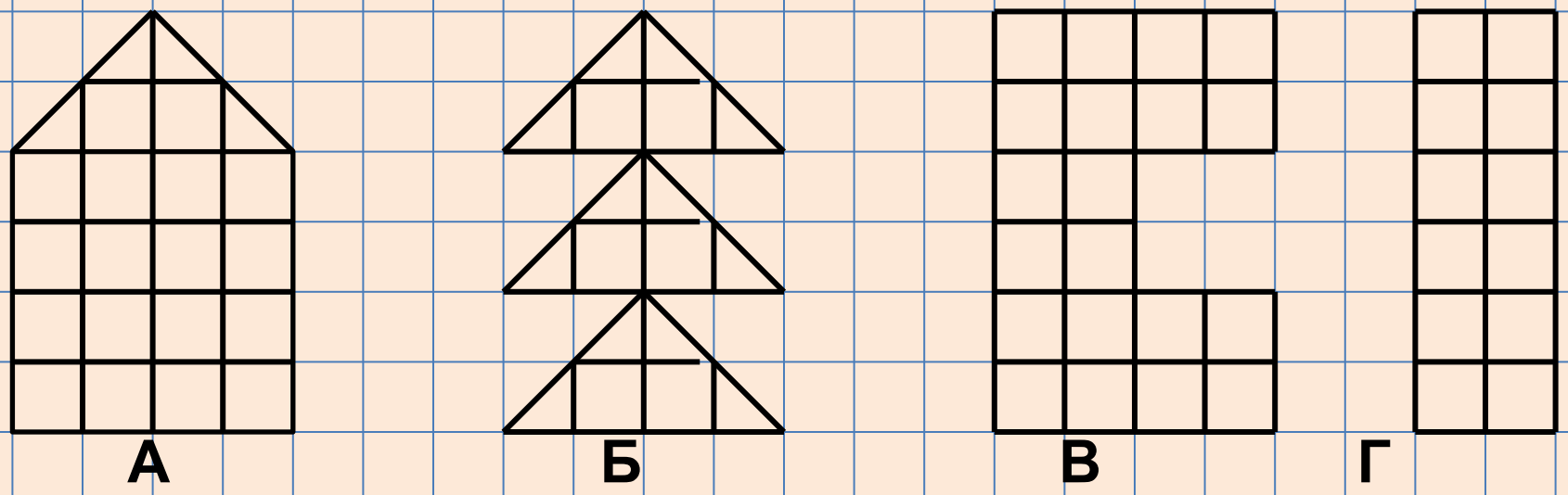

# Площади каких фигур равны ?

*Ответ:* А и В

Б и Г

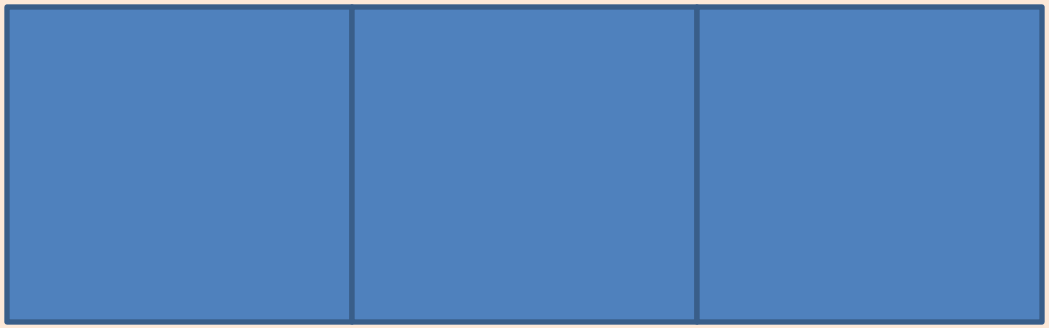

3 кв см

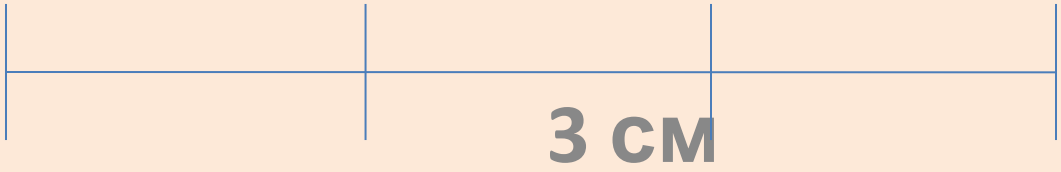

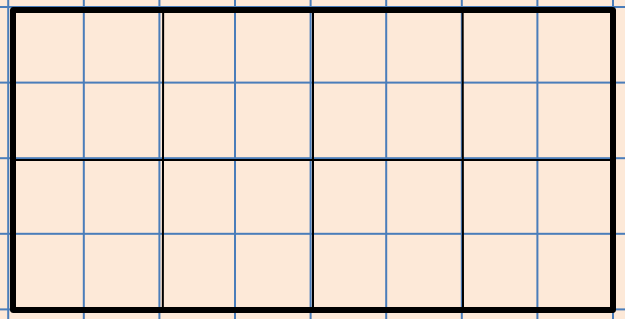

$$2 \cdot 4 = 8\ (\text{см}^2)$$

$$4 \cdot 2 = 8\ (\text{см}^2)$$

$2 \cdot 4 = 8\ (\text{см}^2)$

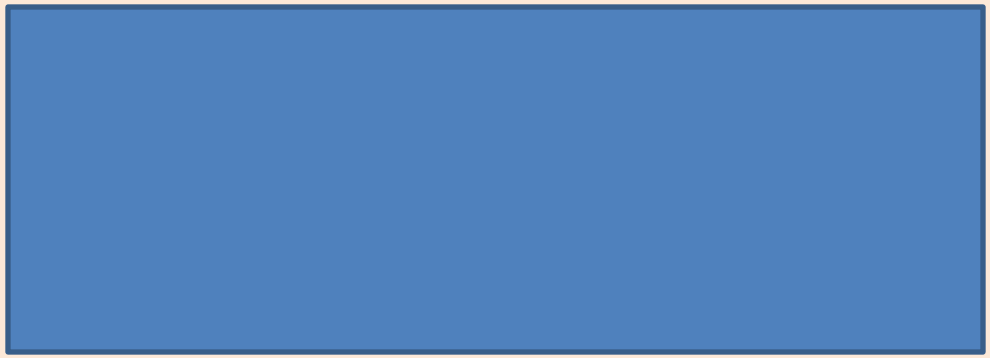

6 см

3 см

$$6 \cdot 3 = 18(\text{см}^2)$$

$2 \cdot 4 = 8$ (см$^2$)

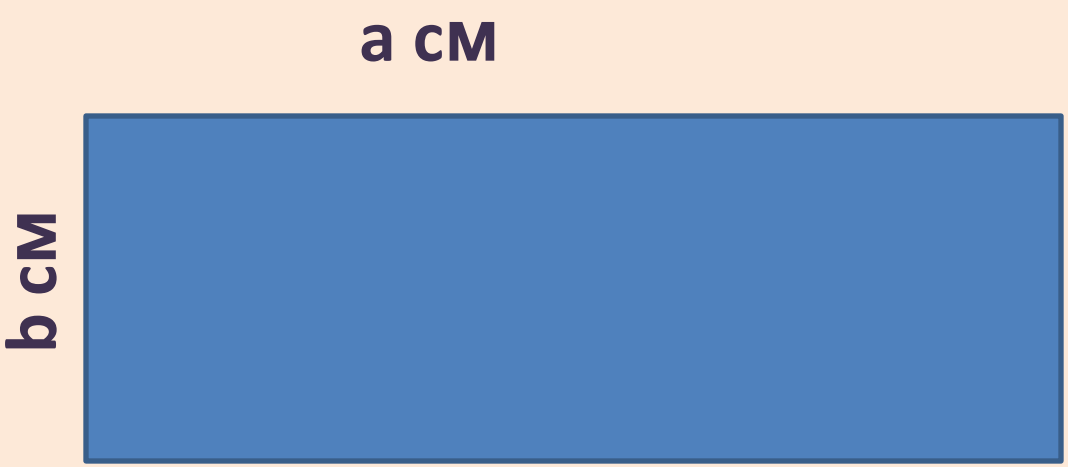


$$S=ab$$

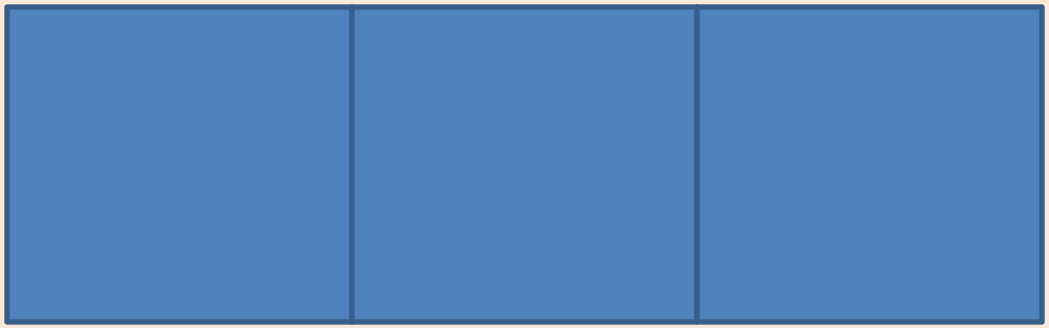

3 кв см

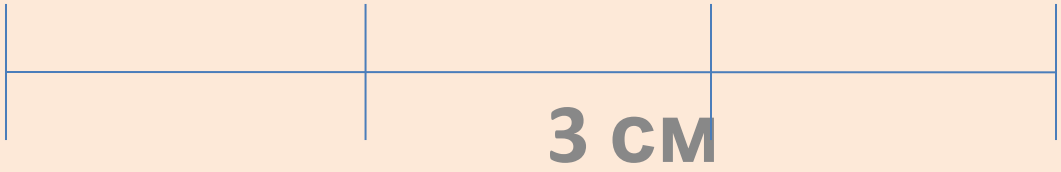

## Задание 4

## Заполни таблицу

| Длина | Ширина | Площадь |
|---|---|---|
| 6 м | 4 м | 24 $м^2$ |
| 4 м | 3 м | 12 $м^2$ |
| 4 м | 4 м | 16 $м^2$ |

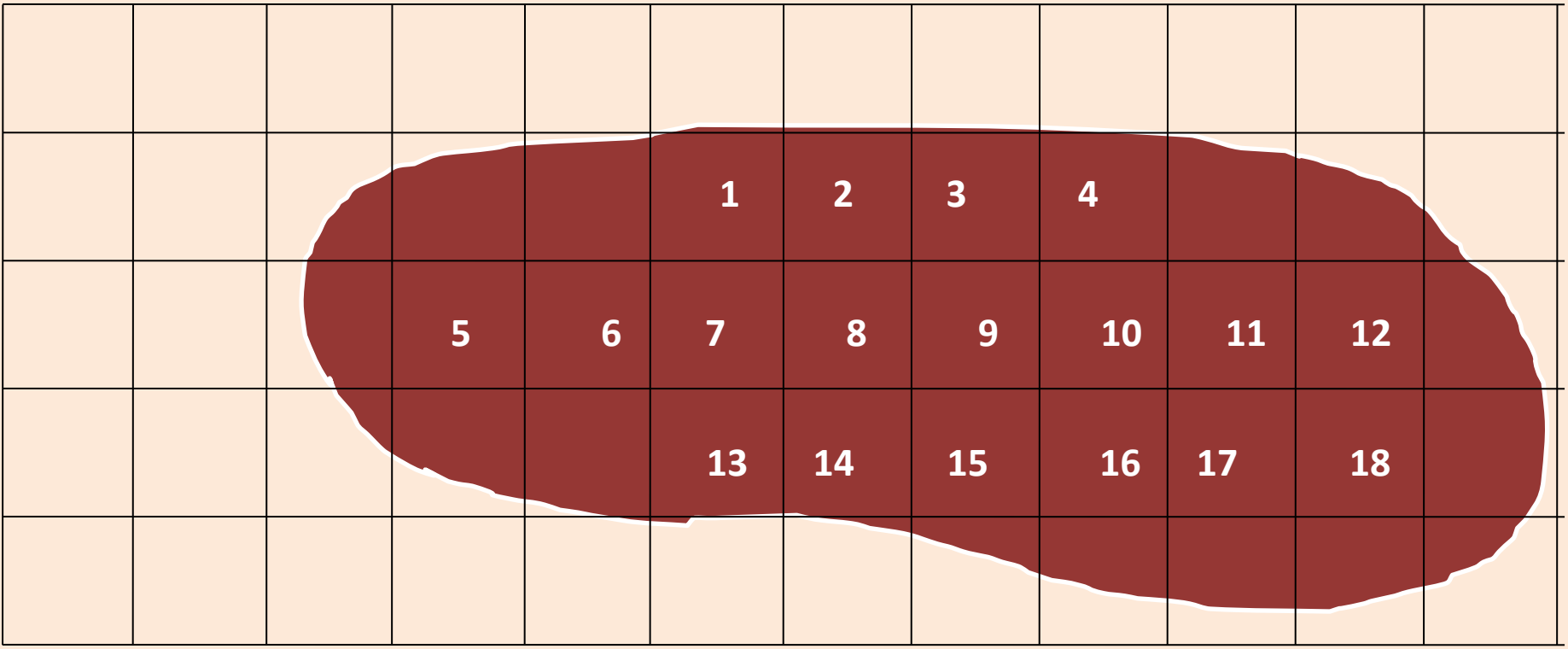


**18 –**

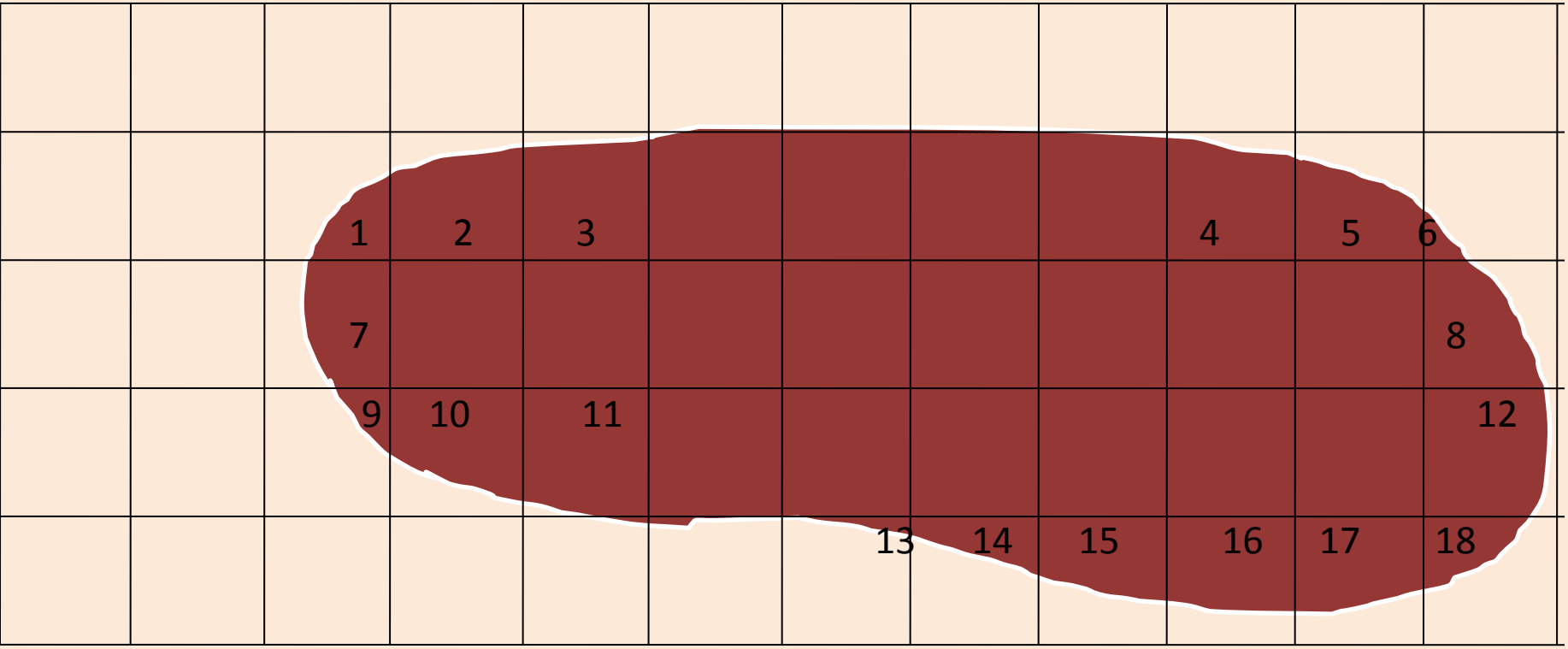

**полных квадратов**

**18 – полных квадратов**

**18 - неполных квадратов**

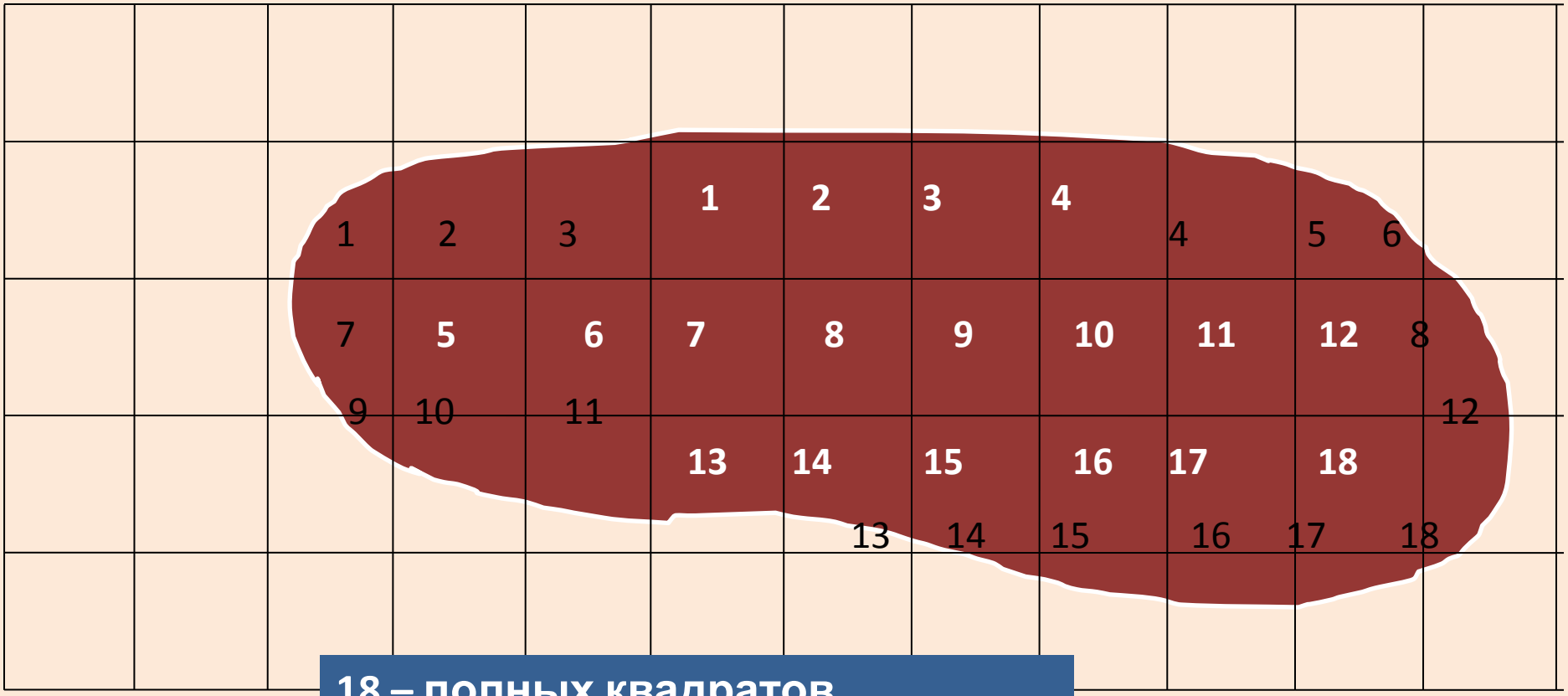


**18 – полных квадратов**

**18 - неполных квадратов**

**18+18:2=27 (см$^2$)**

$1см^2=100\ мм^2$

$1дм^2=100\ см^2$

$1м^2=100\ дм^2$

$1дм^2= 10000\ мм^2$

$1м^2=10000\ см^2$

$1\ км^2=1000000\ м^2$

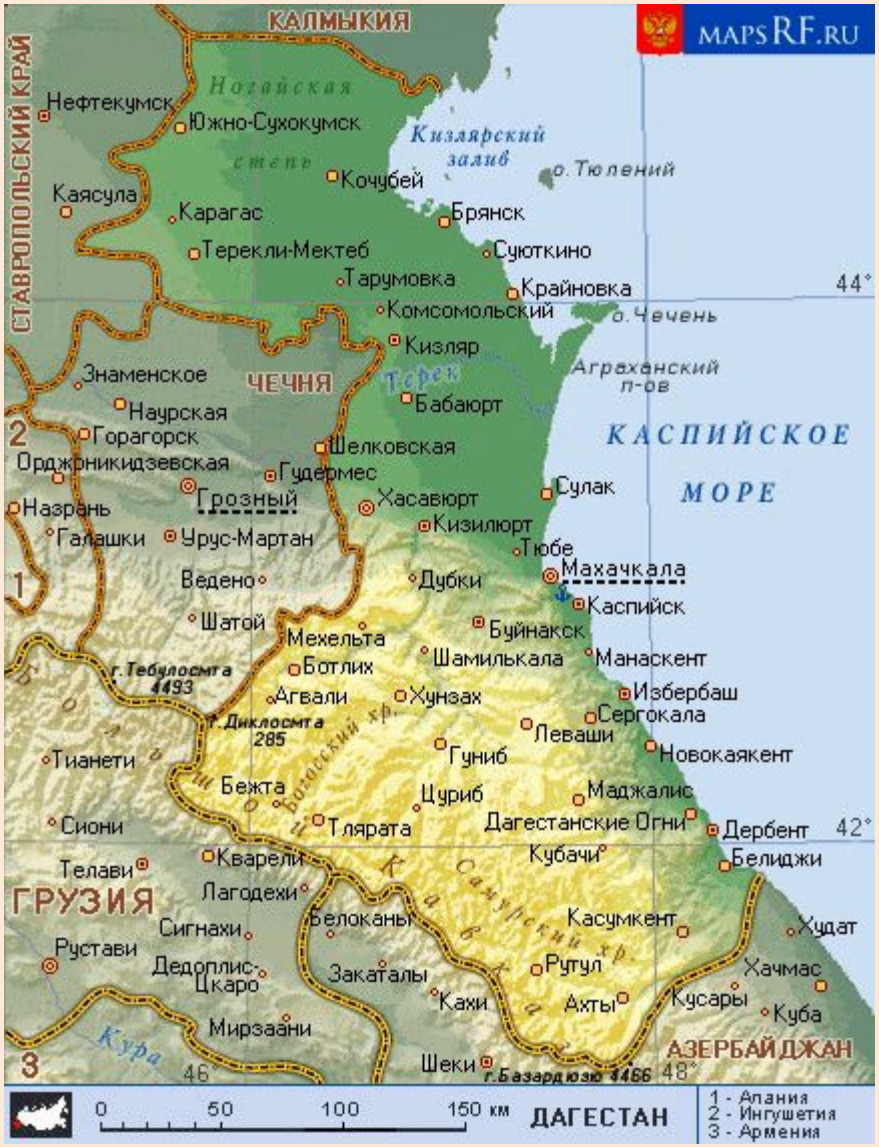
КАЛМЫКИЯ
MAPSRF.RU
СТАВРОПОЛЬСКИЙ КРАЙ
Ногайская степь
Нефтекумск
Южно-Сухокумск
Кизлярский залив
о. Тюлений
Кочубей
Каясула
Карагас
Брянск
Терекли-Мектеб
Суюткино
Тарумовка
Крайновка
44°
Комсомольский
о. Чечень
Кизляр
Знаменское
ЧЕЧНЯ
Терек
Аграханский п-ов
Наурская
Бабаюрт
КАСПИЙСКОЕ МОРЕ
Горагорск
Шелковская
Орджоникидзевская
Гудермес
Грозный
Хасавюрт
Сулак
Назрань
Кизилюрт
Галашки
Урус-Мартан
Тюбе
Махачкала
Ведено
Дубки
Каспийск
Шатой
Буйнакск
Мехельта
Шамилькала
Манаскент
г. Тебулосмта 4493
Ботлих
Агвали
Хунзах
Избербаш
г. Диклосмта 285
Сергокала
Леваши
Тианети
Гуниб
Новокаякент
Бежта
Цуриб
Маджалис
Сиони
Тлярата
Дагестанские Огни
Дербент
42°
Кварели
Кубачи
Белиджи
Телави
ГРУЗИЯ
Лагодехи
Белоканы
Касумкент
Худат
Сигнахи
Рустави
Дедоплис-Цкаро
Закаталы
Рутул
Хачмас
Кахи
Ахты
Кусары
Куба
Мирзаани
Кура
Шеки
г. Базардюзю 4466
АЗЕРБАЙДЖАН
46°
48°
0
50
100
150 км
ДАГЕСТАН
1 - Алания
2 - Ингушетия
3 - Армения

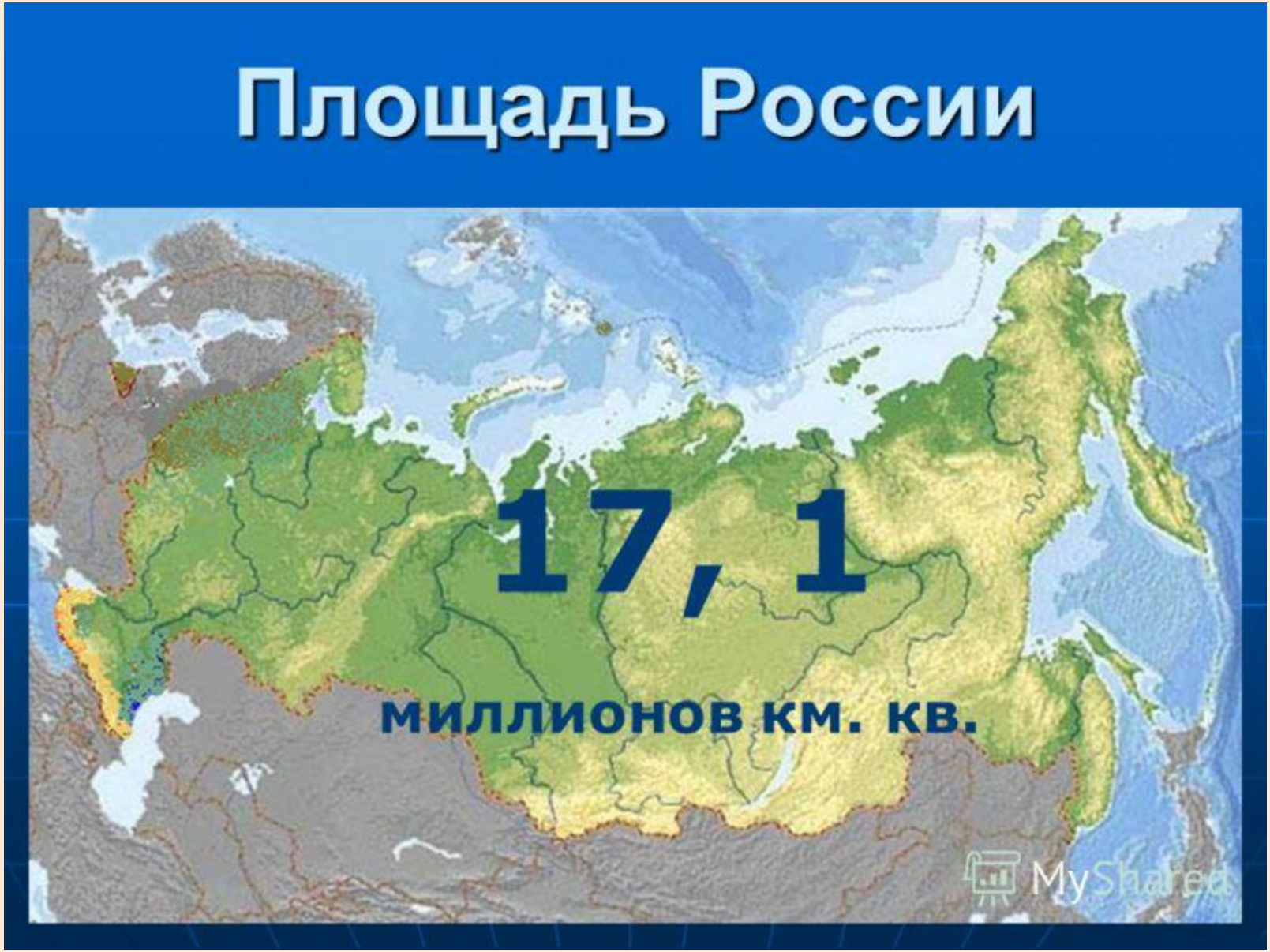

**50300 кв.**

17100000 кв. км.

На дом

Самостоятельная работа:

1 ряд- фрагмент урока .

2 ряд- ИР, урок по теме.

3 ряд- М4(2 ч) стр 52, 53.

Площадь какой рамки больше?

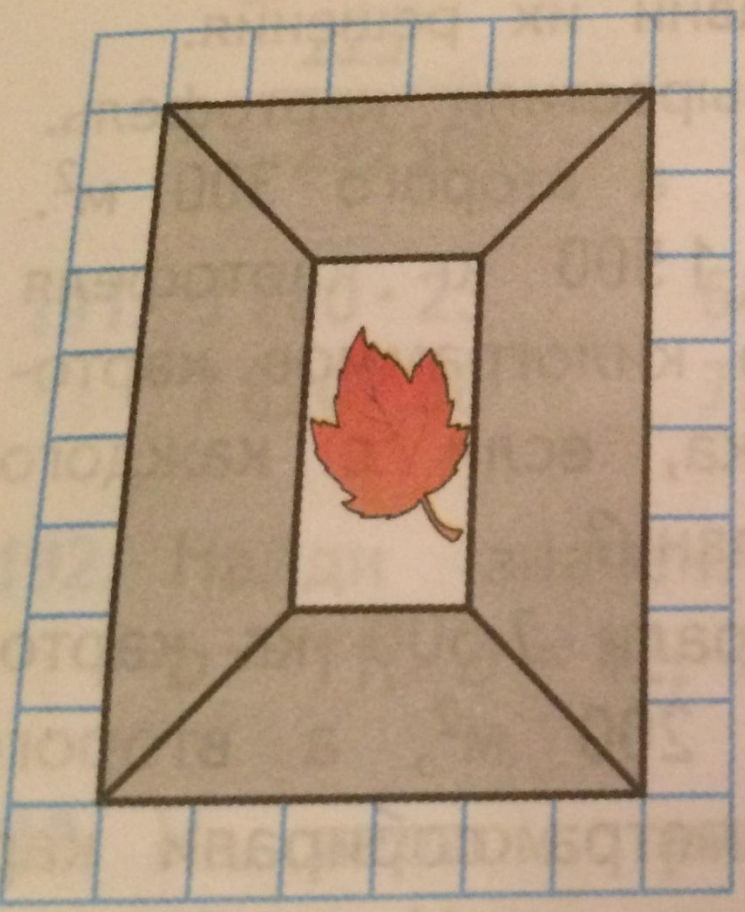

1

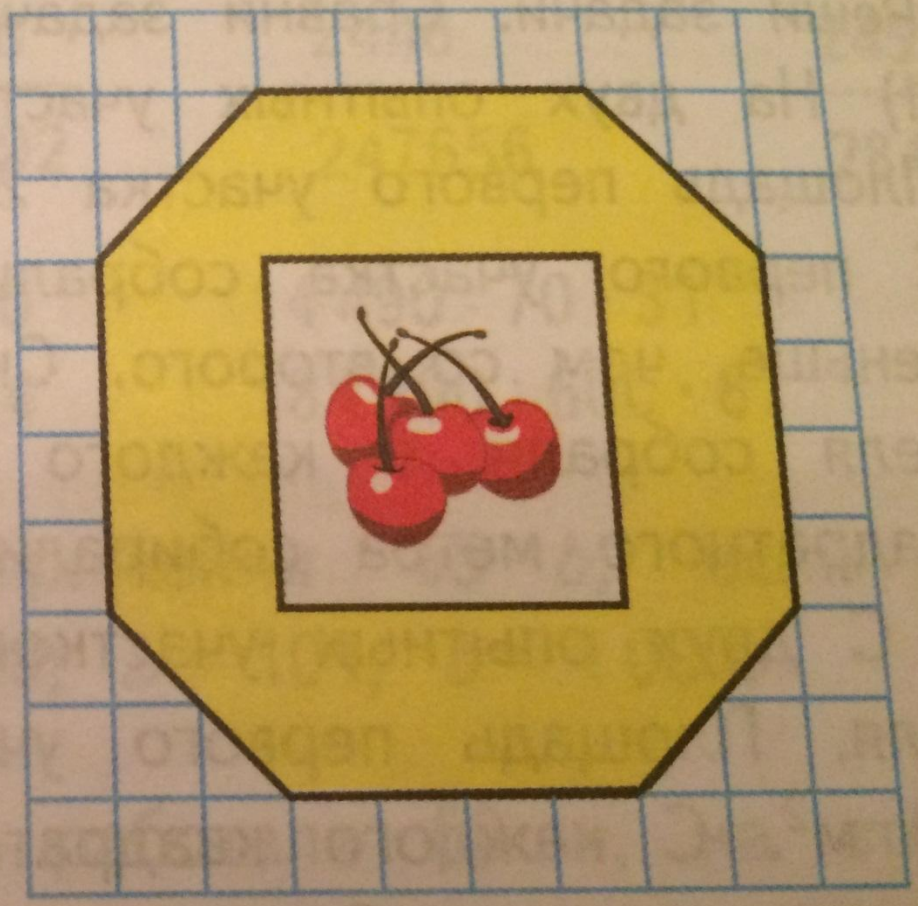

2

3.

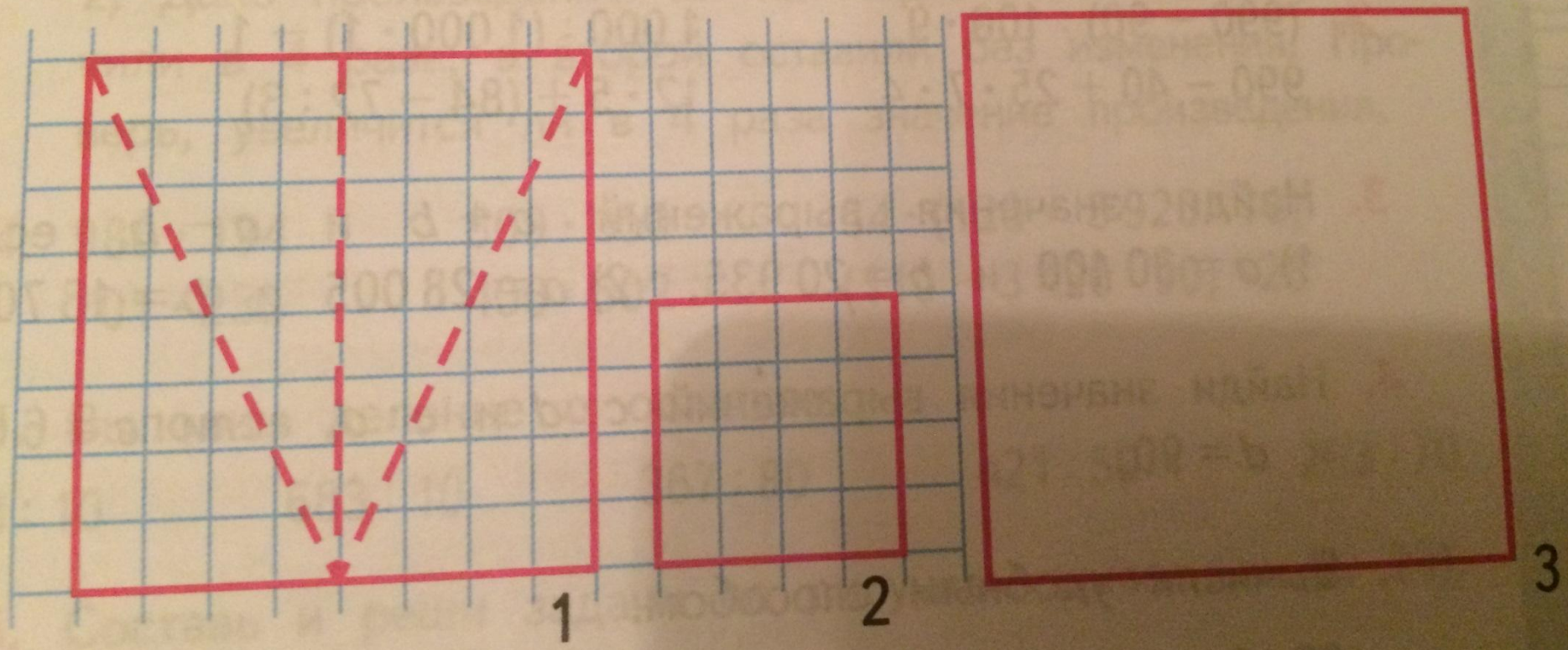

Начерти и вырежи 2 таких квадрата (1 и 2). Первый квадрат разрежь на части, как показано на рисунке. Из полученных треугольников и квадрата 2 сложи квадрат 3. Найди его площадь.

Начерти и вырежи такие же фигуры. Разрежь каждую