Угол.Измерение углов.

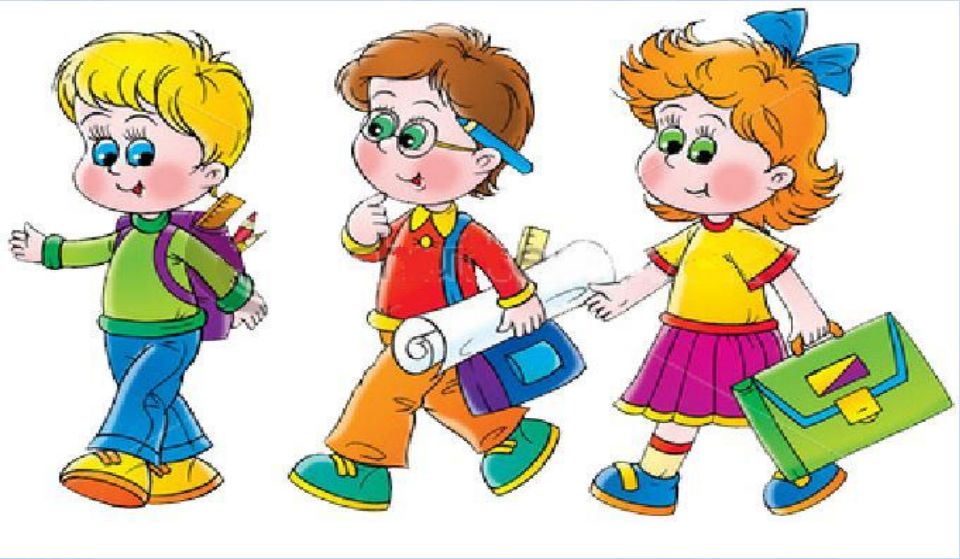

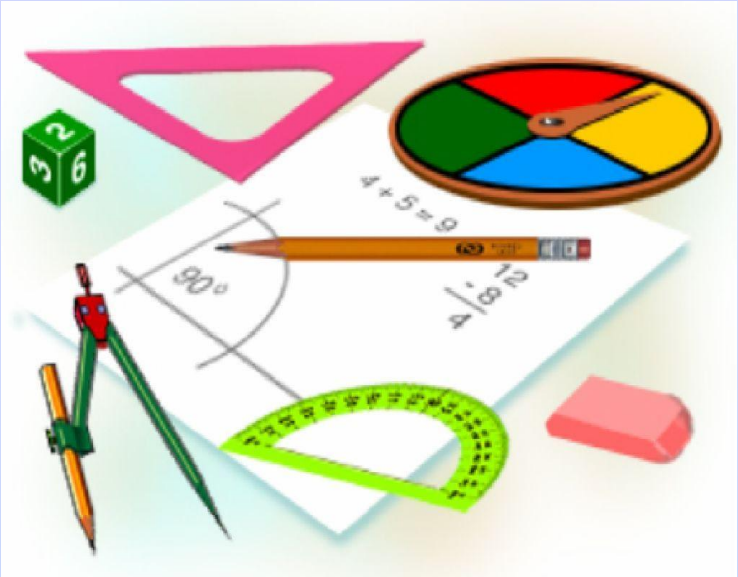

Выполнила учитель математики:
Плужникова И. Ю.
г. Тамбов

Разгадайте кроссворд

М	И	Н	У	Т	А							
			Г	Р	А	М	М					
	П	Р	О	Ц	Е	Н	Т					
			Л	И	Н	Е	Й	К	А			

1.

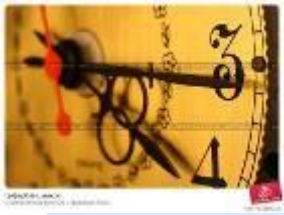

Единица измерения времени

2.

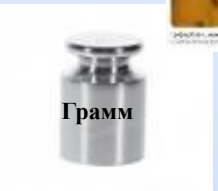

Единица измерения массы

3.

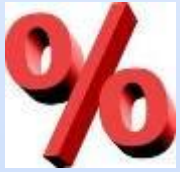

Сотая часть числа

4.

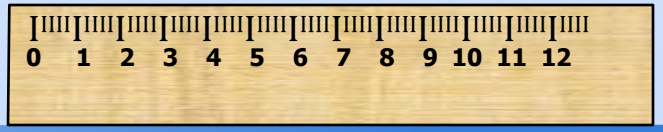

Инструмент для измерения длины отрезков

Как называются эти геометрические фигуры:

прямая

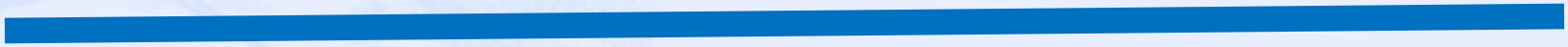

луч

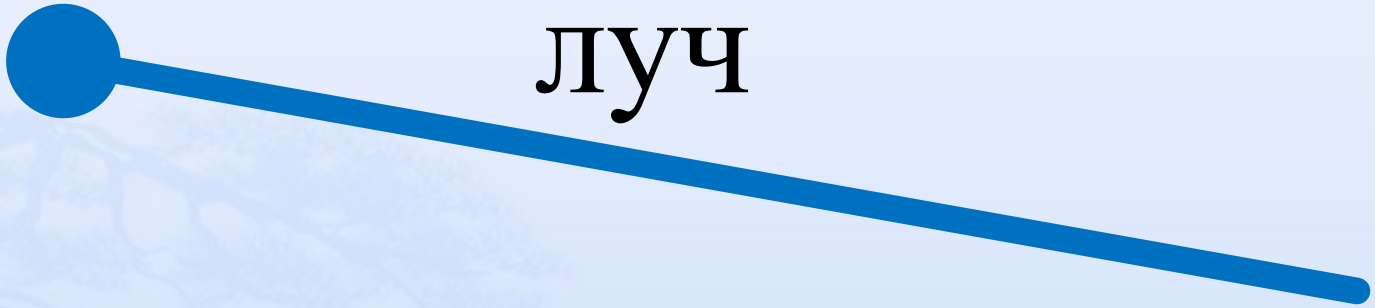

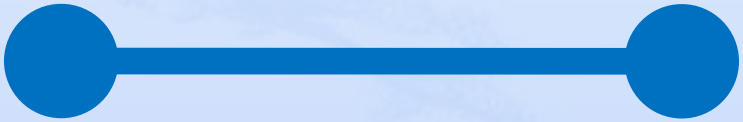

отрезок

Рассмотрим еще одну фигуру

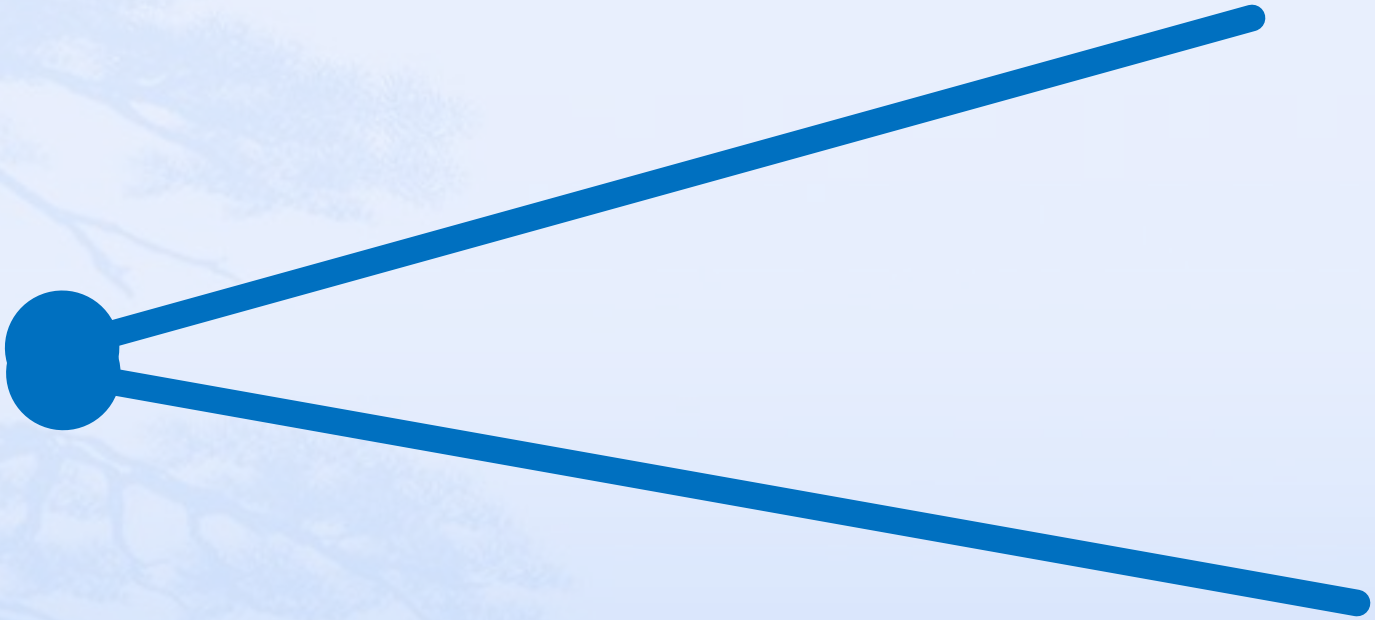

Как образовалась эта фигура?

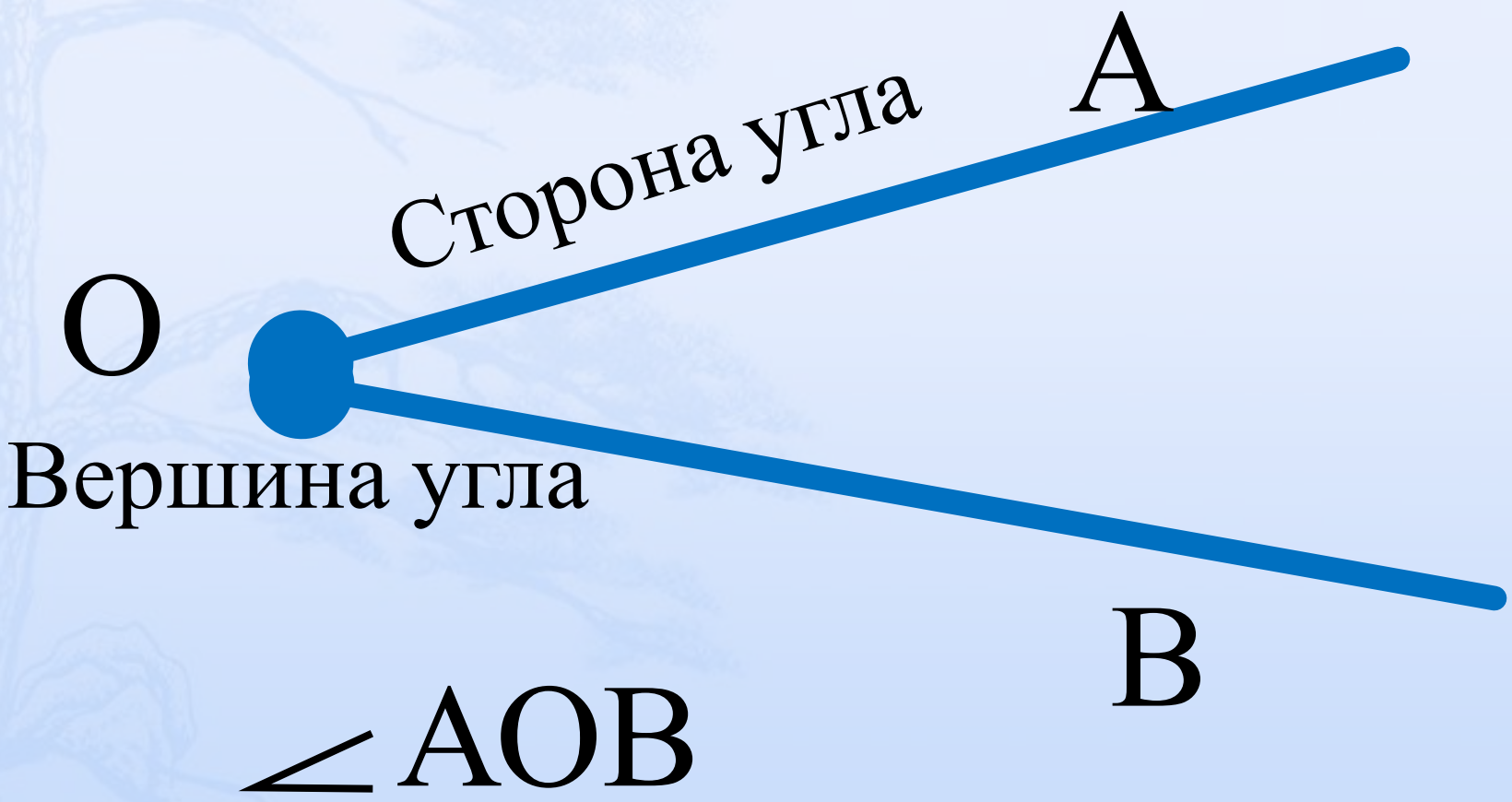

Углом называют фигуру, образованную двумя лучами, выходящими из одной точки.

Историческая справка

Знак $\angle$ для обозначения угла ввел в 18 веке французский математик Пьер Эригон

Эригон применял для обозначения прямого угла знак

$\lrcorner$

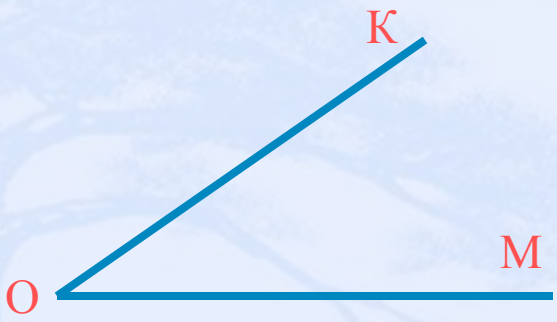

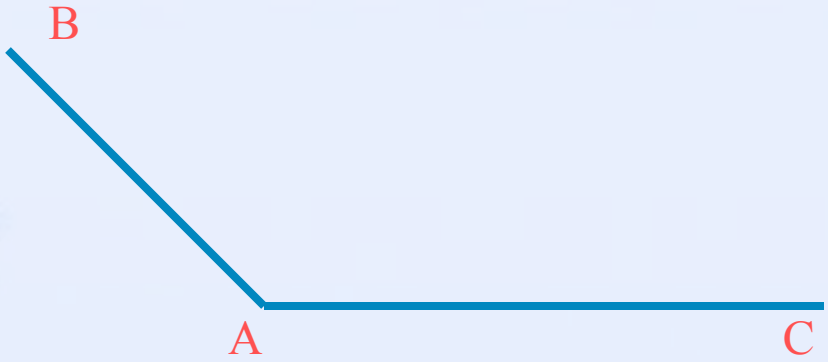

Запиши с помощью знака « ∠ » изображенные углы, укажи их стороны и вершины.

Если ты выполнил задание правильно, то у тебя записано:

∠КОМ:
ОК и ОМ-стороны
∠КОМ
О - вершина ∠КОМ

∠ВАС:
АВ и АС-стороны
∠ВАС
А – вершина ∠ВАС

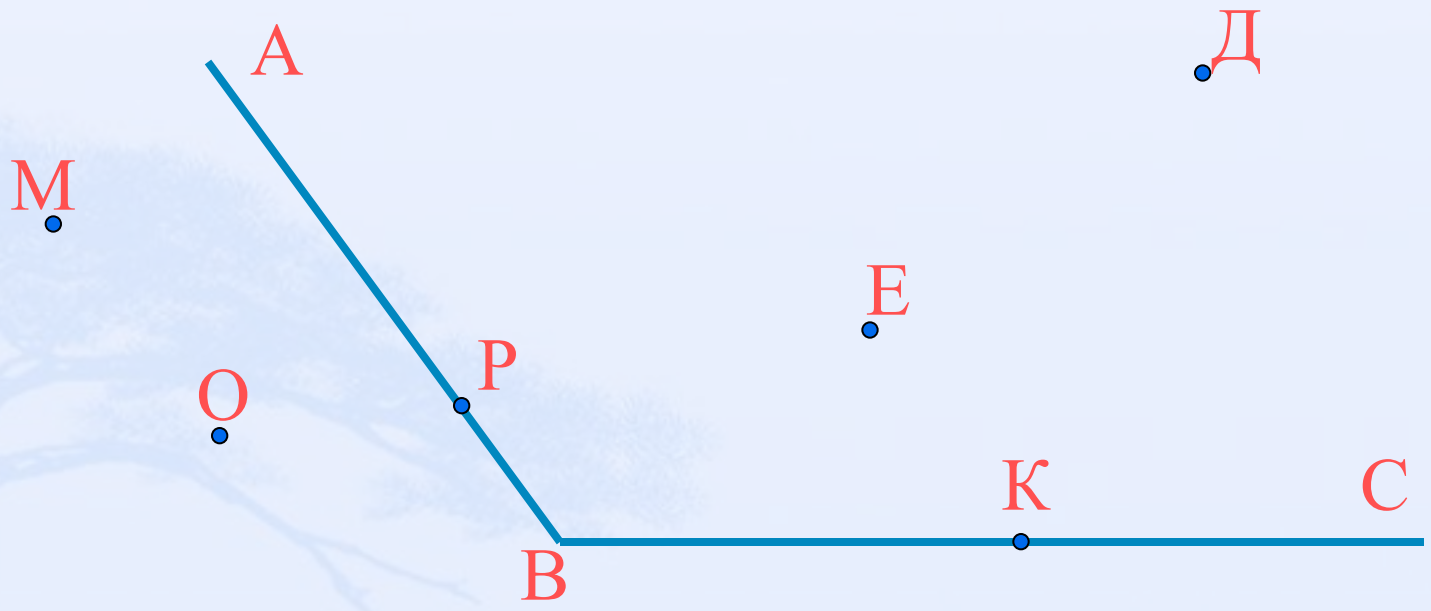

Рассмотри внимательно рисунок.

На нем изображены точки, которые *принадлежат* ∠ АВС и *не принадлежат* ∠ АВС .

Так, точки Р, Е, Д, К *принадлежат* ∠ АВС, точки М, О *не принадлежат* ∠ АВС , причём точки Р, К *лежат на сторонах* ∠ АВС.

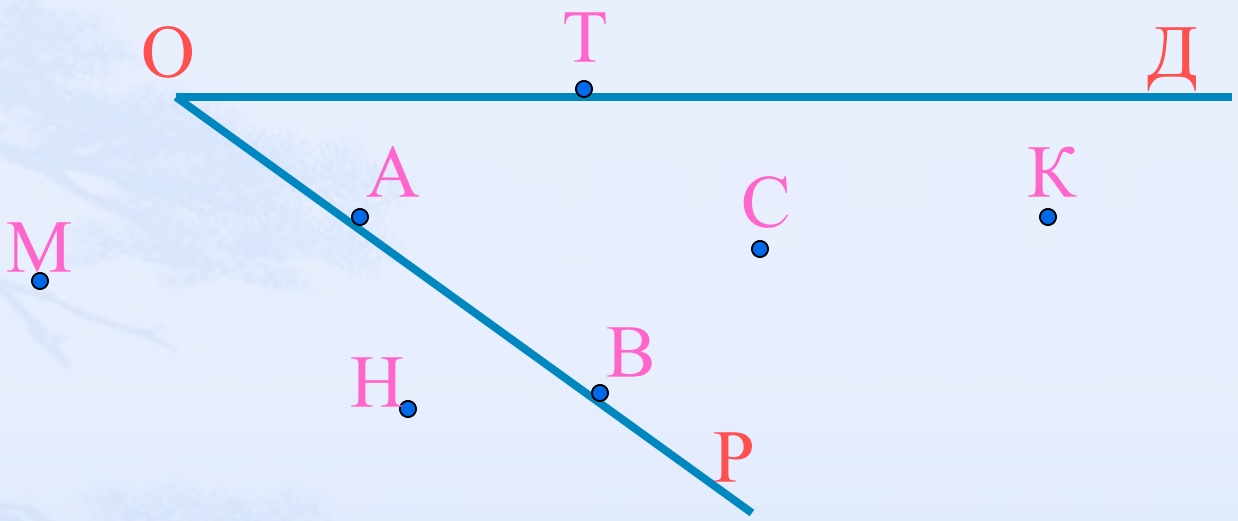

Рассмотри внимательно рисунок и назови точки, которые *принадлежат* ∠ РОД и *не принадлежат* ∠ РОД.

Если ты выполнил задание верно, то у тебя названы точки:

Точки Т, А, В, С, К *принадлежат* ∠ РОД.
Точки М, Н *не принадлежат* ∠ РОД.

Как сравнить углы?

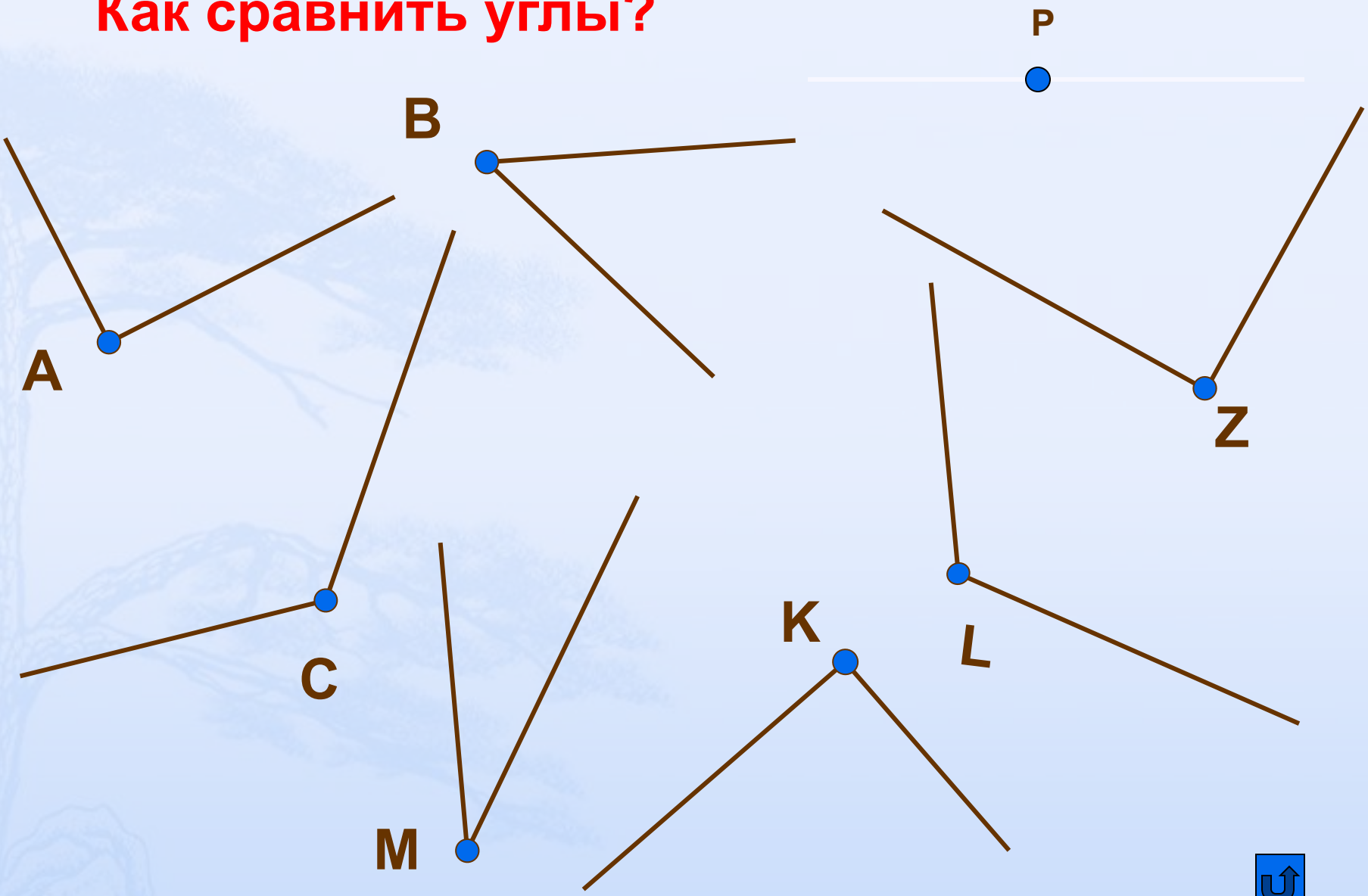

Равные углы

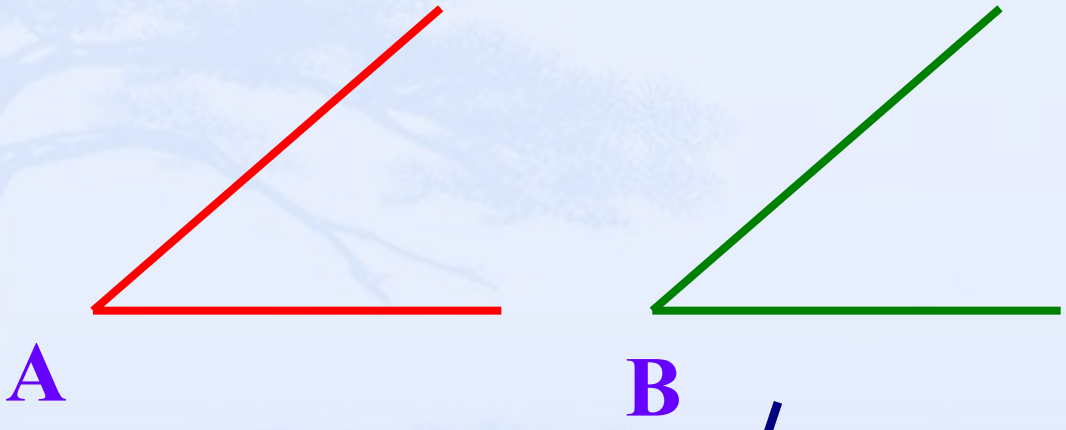

$\angle A = \angle B$

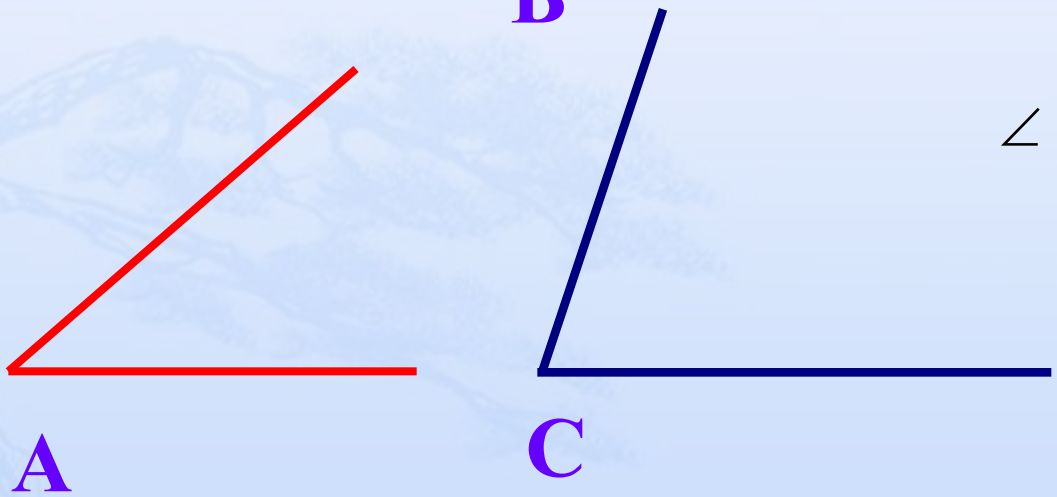

$\angle A < \angle C$

Вывод:

Равные углы при наложении совпадают

или

Если один угол наложить на другой и они совпадут, то эти углы равны

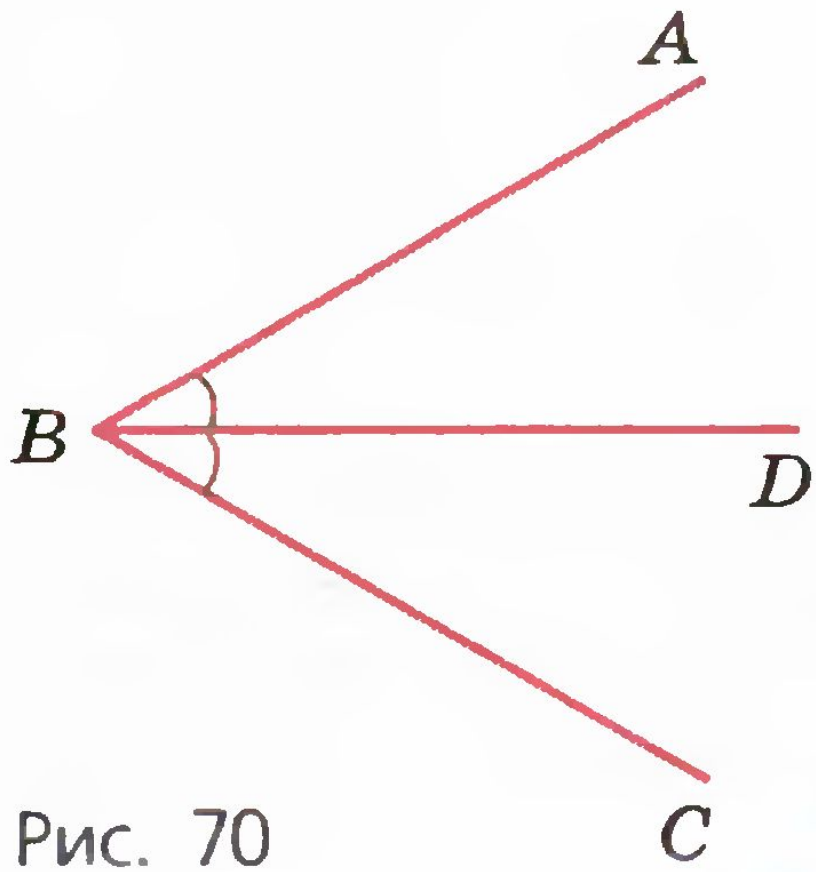

Рис. 70

$\angle ABD = \angle DBC$ — и говорят: «Угол ABD равен углу DBC». Равные углы отмечают одинаковыми дугами.

Виды углов

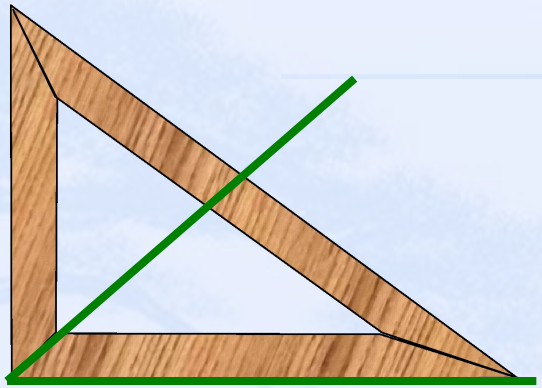

ОСТРЫЙ

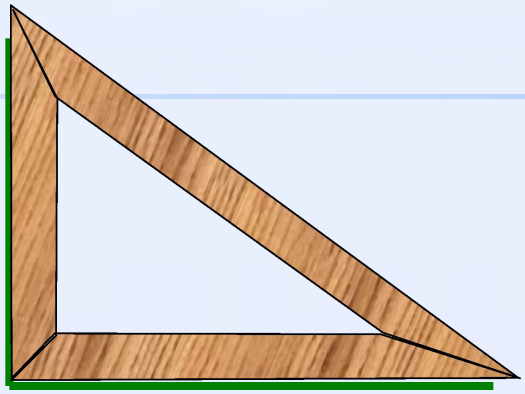

ПРЯМОЙ

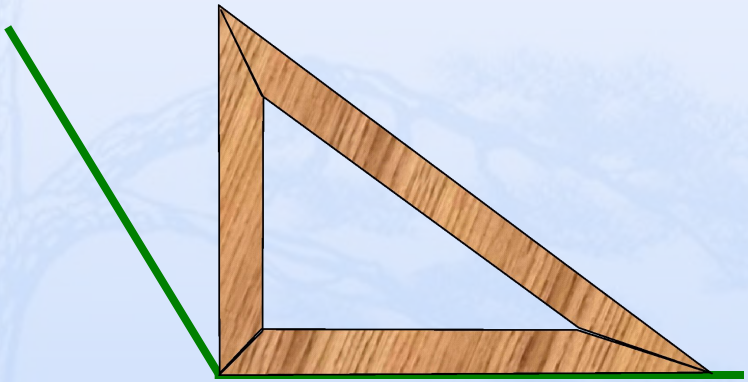

ТУПОЙ

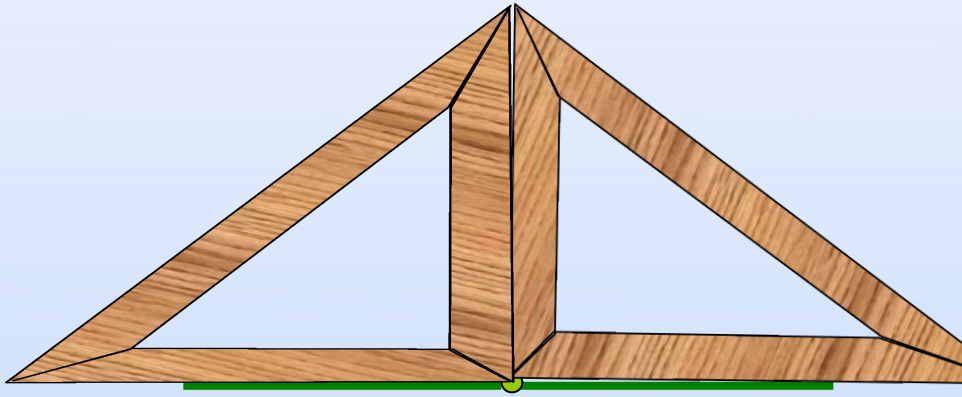

РАЗВЕРНУТЫЙ

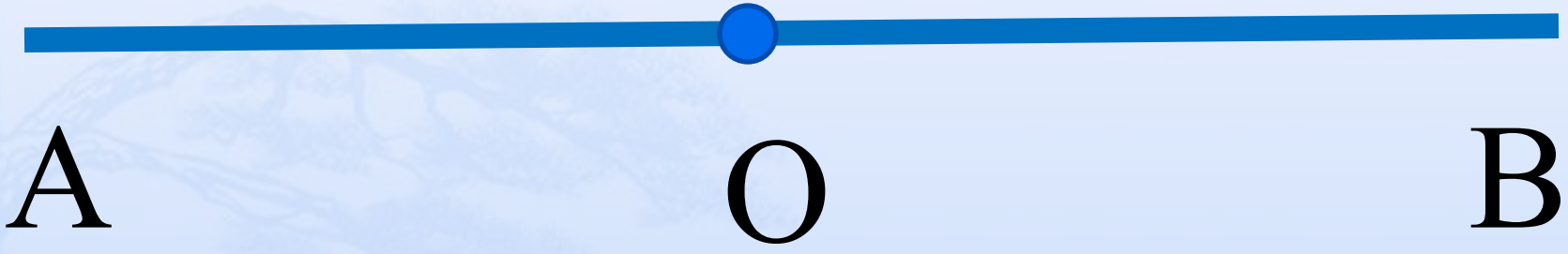

Два дополнительных друг другу луча образуют развернутый угол

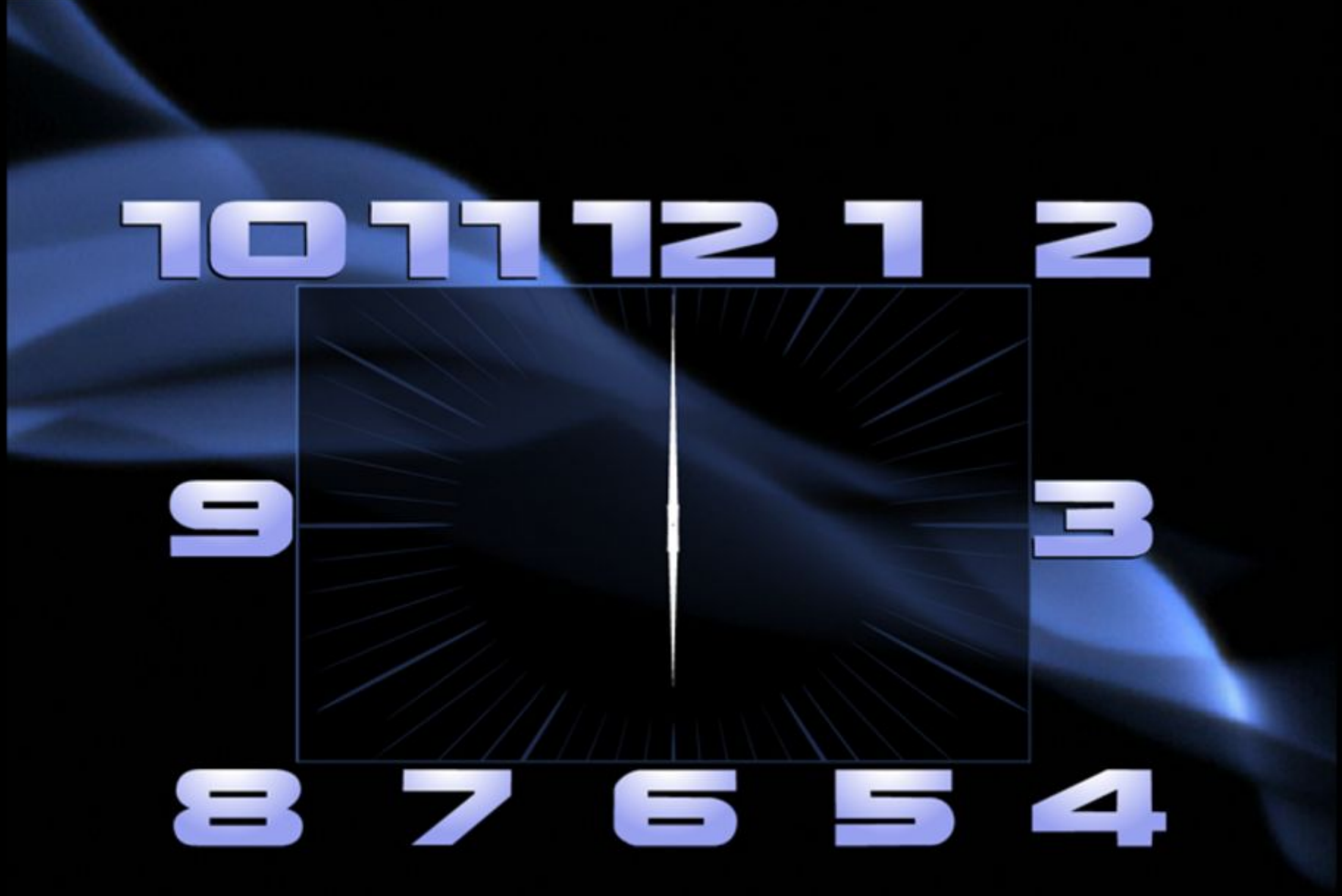
10 11 12 1 2
9
3
8 7 6 5 4

Прямой угол – это половина развёрнутого угла

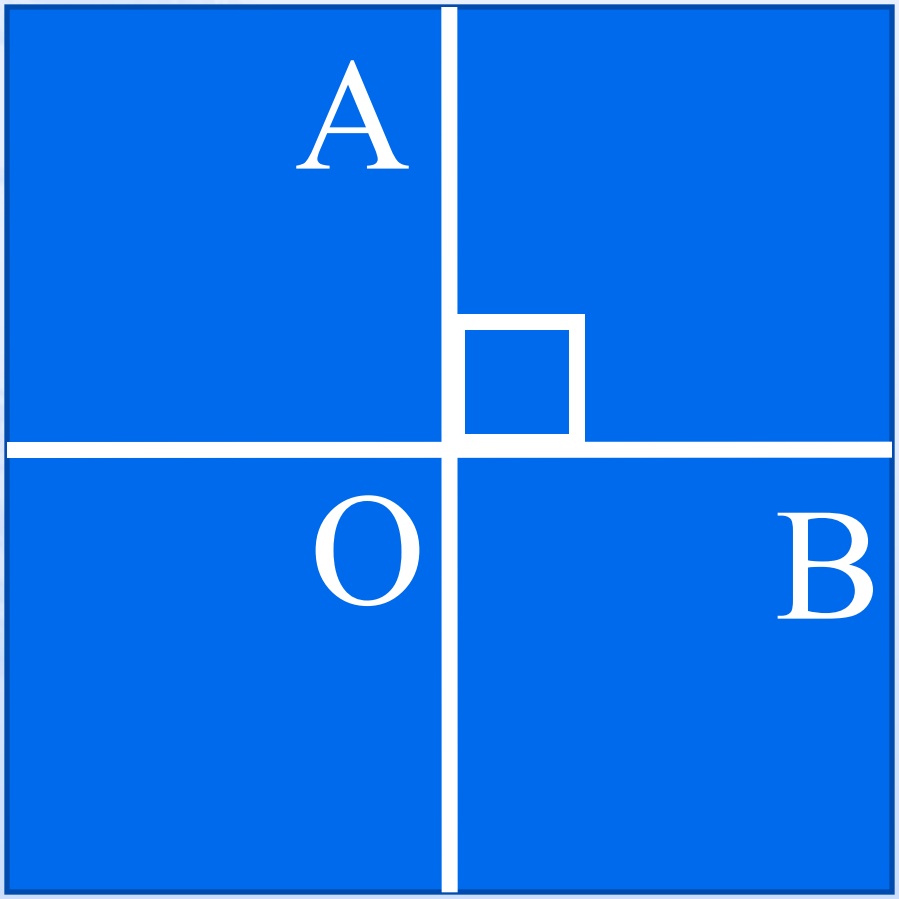

Рассмотри внимательно рисунок.

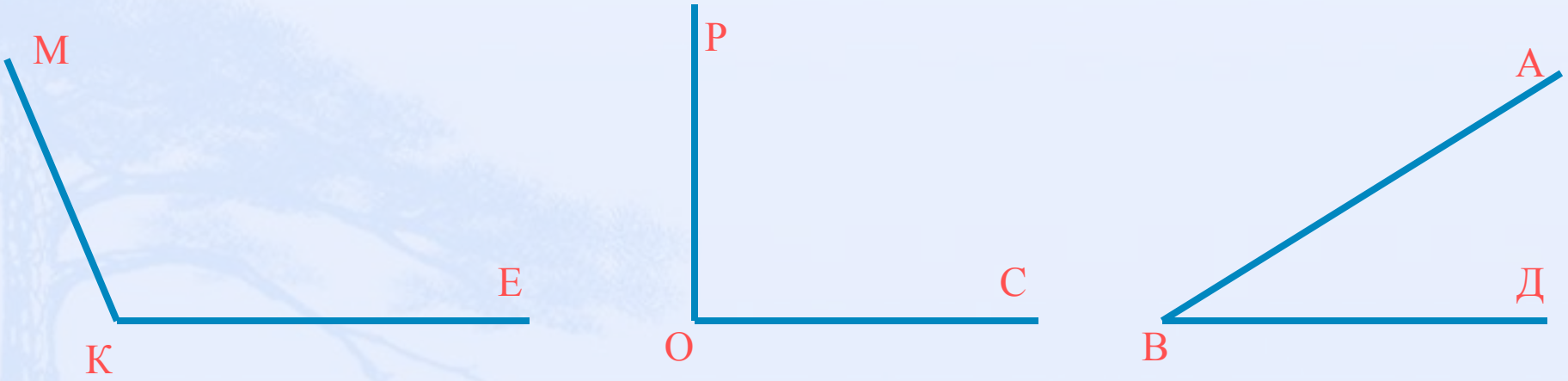

Запиши углы в порядке возрастания их величин.

Если выполнил задание правильно, то у тебя записано:

∠АВД, ∠РОС, ∠МКЕ

Закрепление

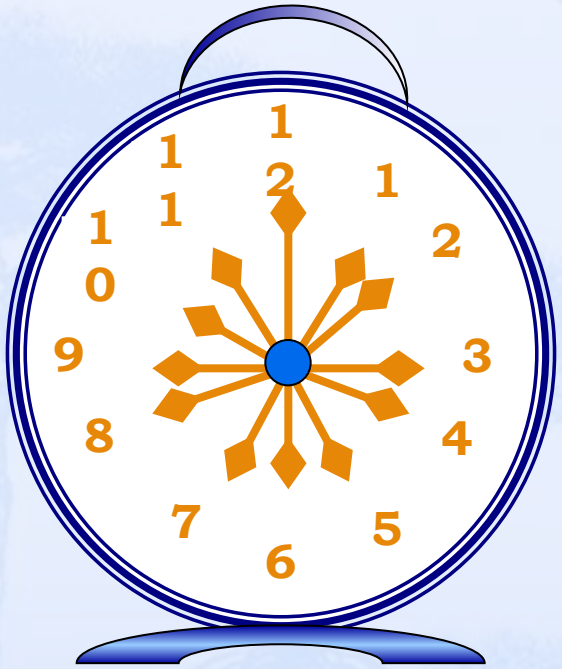

Определите вид углов, которые образуют стрелки часов.

Час	1	2	3	4	5	6	7	8	9	10	11
Угол											

О - ОСТРЫЙ **Т**-ТУПОЙ

П - ПРЯМОЙ **Р**-РАЗВЕРНУТЫЙ

ПРОВЕРКА

Транспортир
центр, шкала, цена деления

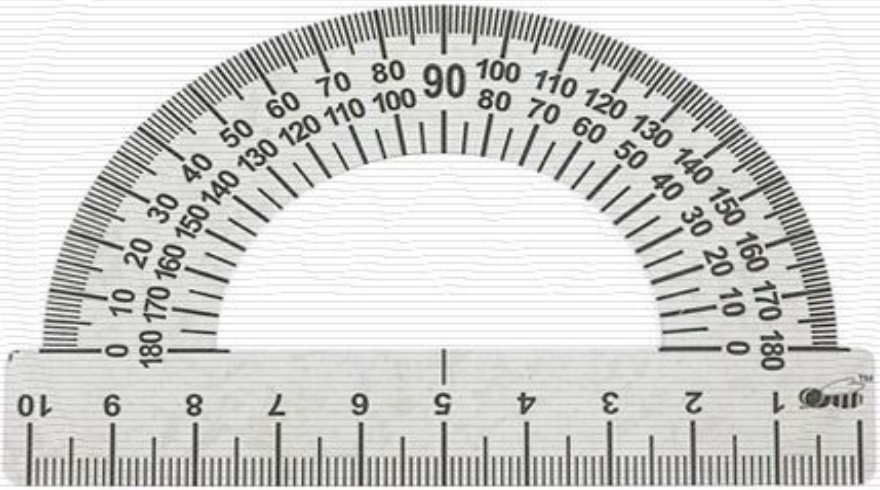

Транспортир (от лат. *transporto* «переношу») — инструмент для построения и измерения углов.

Что такое транспортир?

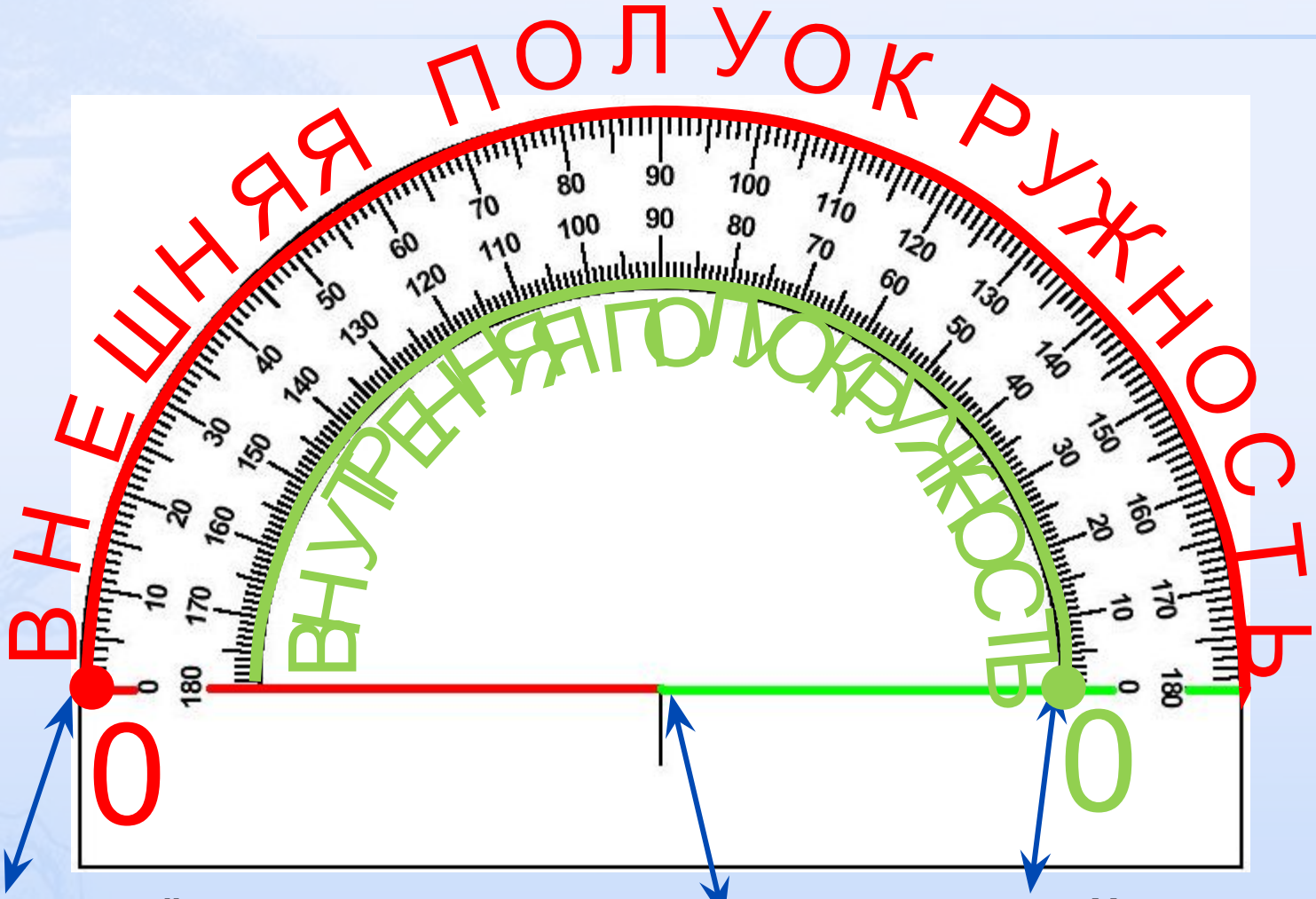

Начало отсчёта по внешней полуокружности

Центр полуокружности

Начало отсчёта по внутренней полуокружности

Что такое градус?

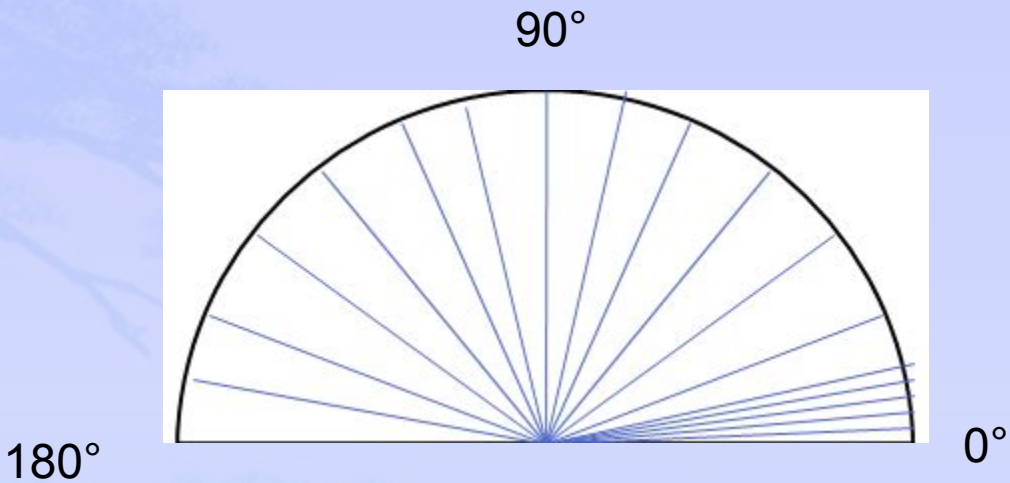

1 ГРАДУС – ОДНА СТОВОСЬМИДЕСЯТАЯ ЧАСТЬ РАЗВЕРНУТОГО УГЛА.
ГРАДУС – ЭТО ЕДИНИЦА ИЗМЕРЕНИЯ УГЛОВ.

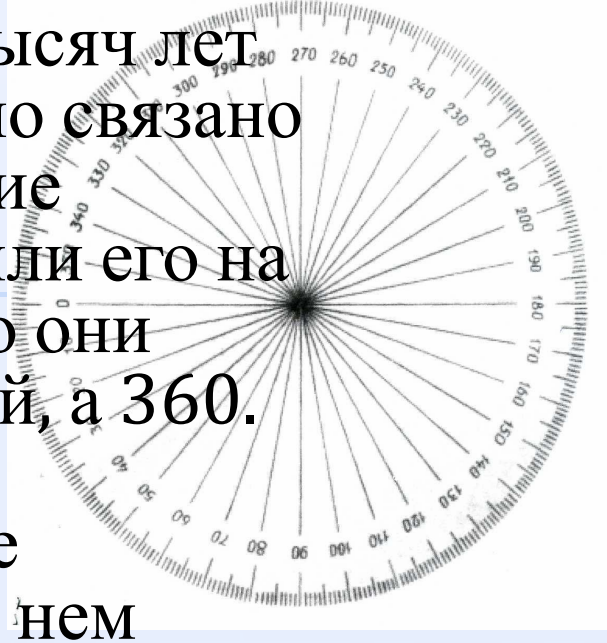

Первые транспортиры возникли много тысяч лет тому назад. Предполагают, что это было связано с созданием первого календаря. Древние математики нарисовали круг и разделили его на столько частей, сколько дней в году. Но они думали. Что в году не 365 или 366 дней, а 360. Поэтому круг, обозначающий год, они разделили на 360 равных частей. Такое изображение было очень полезным, на нем можно было отмечать каждый прошедший день, и видеть, сколько дней осталось до конца года. Каждой части дали название – градус. Градусная мера сохранилась и до наших дней. Картинку с древним календарем легко сделать, имея транспортир.

Виды транспортиров

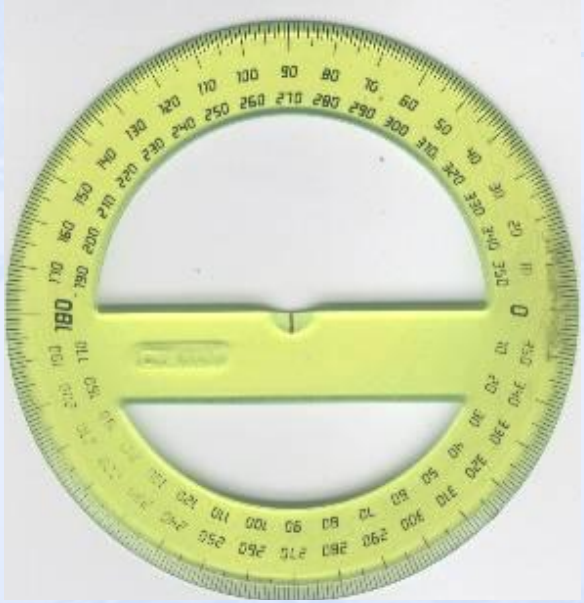

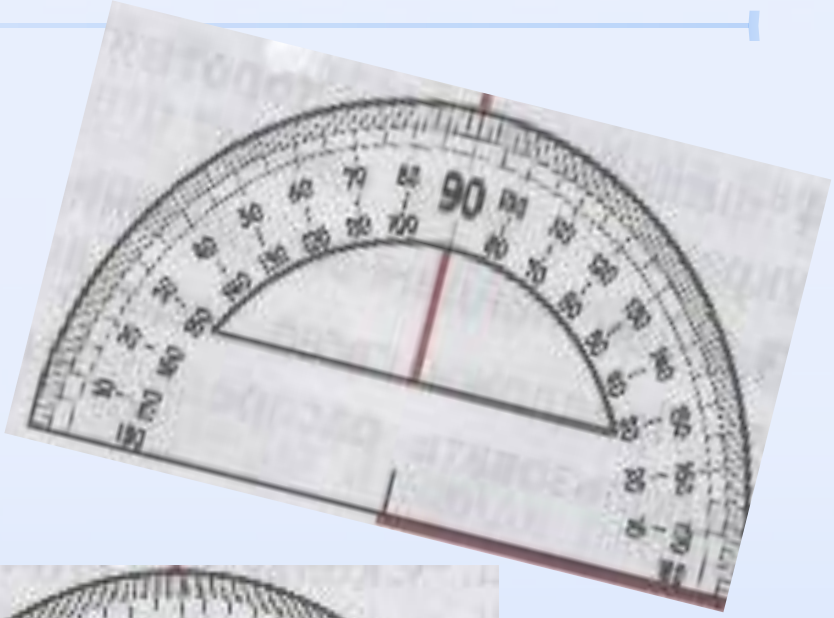

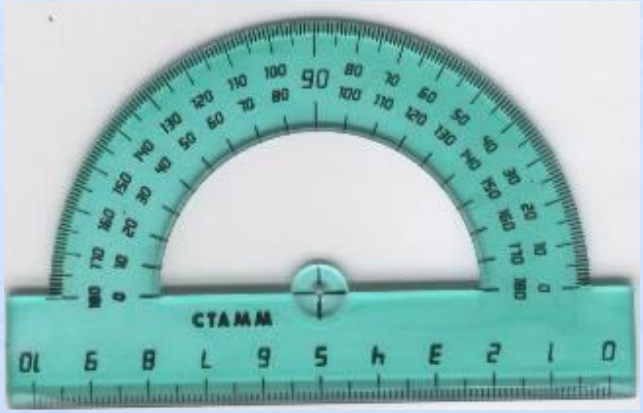

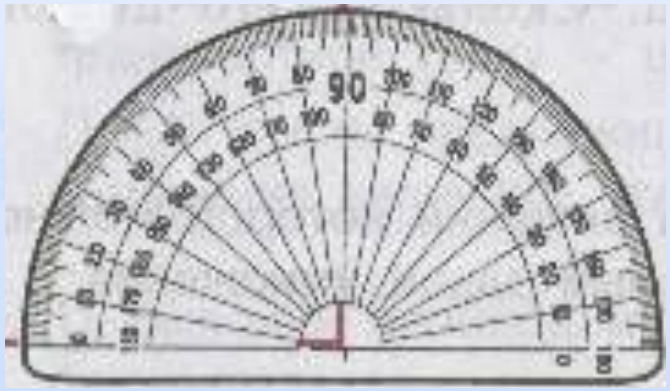

Алгоритм измерения углов с помощью транспортира?

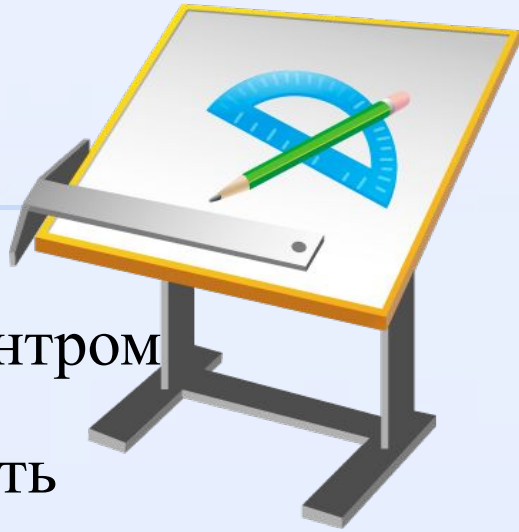

1) Нужно вершину угла совместить с центром транспортира.
2) Одна сторона угла должна проходить через нулевую отметку (0° по шкале).
3) Вторая сторона угла должна пересекать шкалу. Нужно посмотреть, через какую отметку проходит вторая сторона угла. Это и есть величина этого угла.

Если у транспортира есть две шкалы, то надо смотреть на отметку той шкалы, через ноль которой проходит одна из сторон угла.

Измерение углов

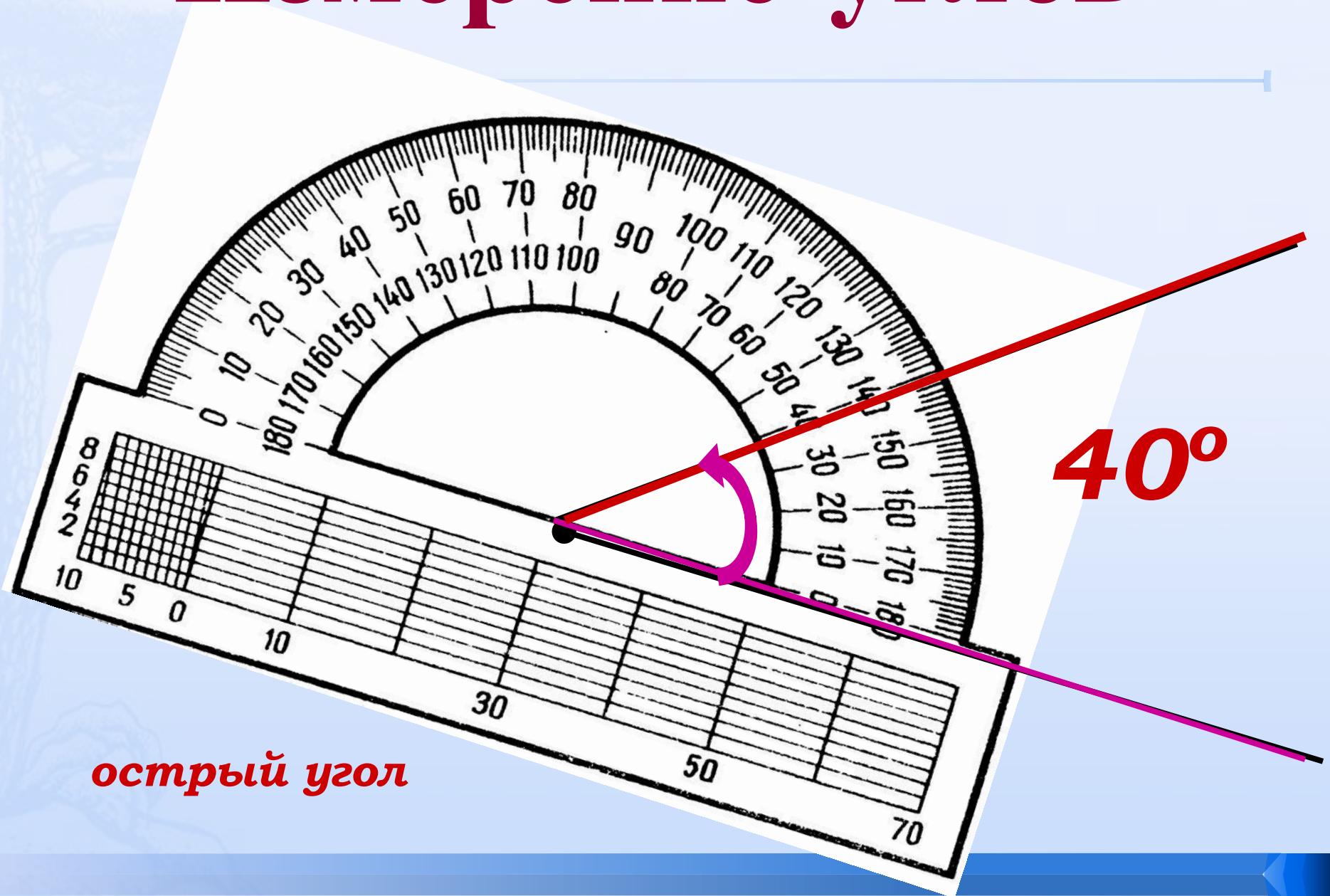

Измерение углов

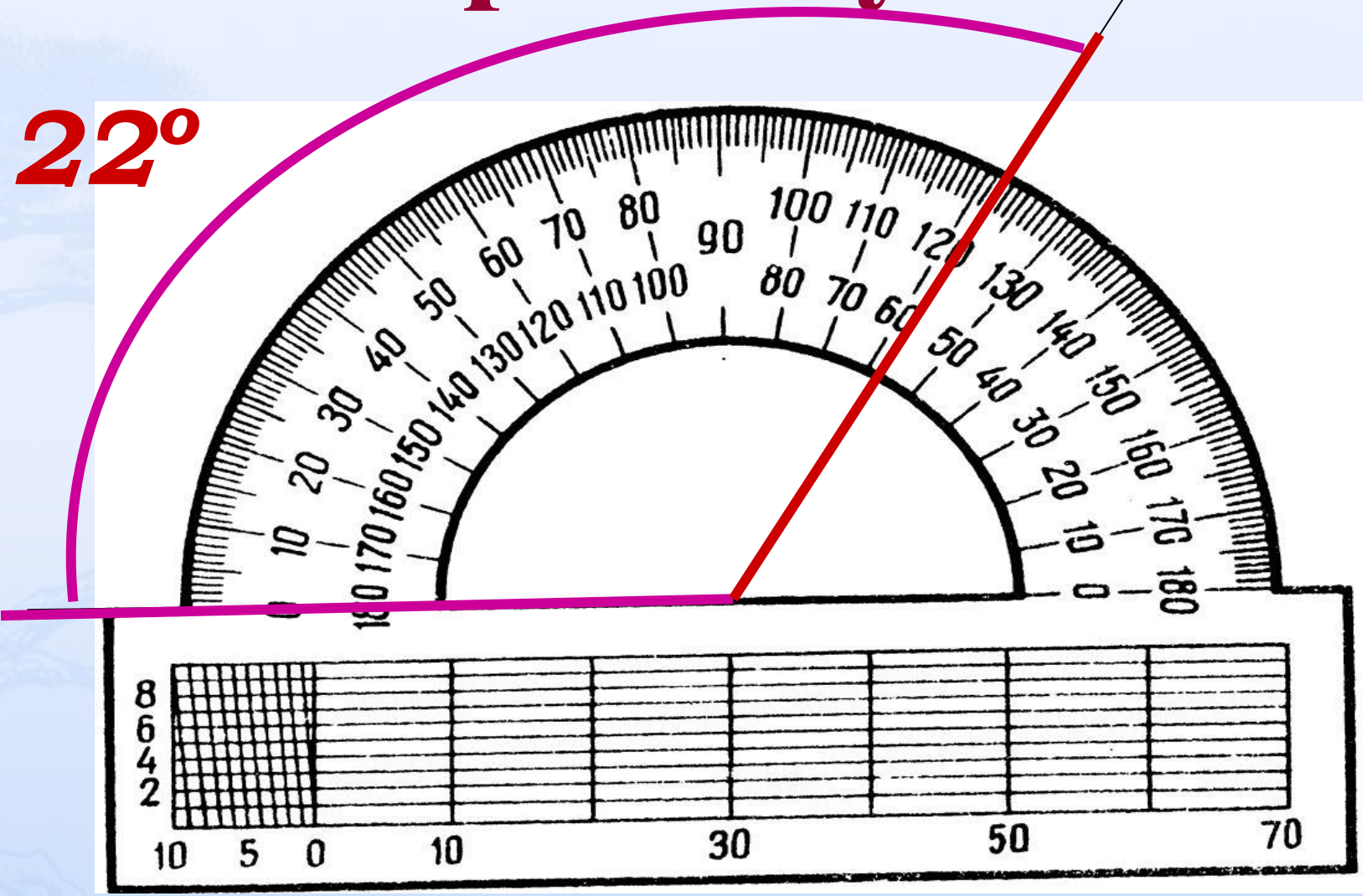

тупой угол

Физкультурная пауза

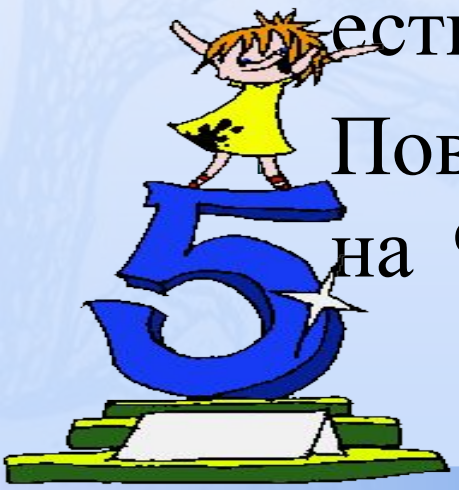

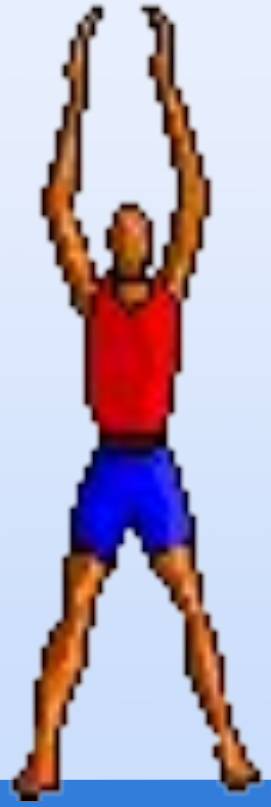

- Покажите руками угол 90°, 180°.
- Покажите руками острый угол, тупой угол.
- Покажите рукой, где вокруг нас есть прямые углы.
- Повернитесь на 180°. А теперь на 90°.

Определите градусные меры углов.

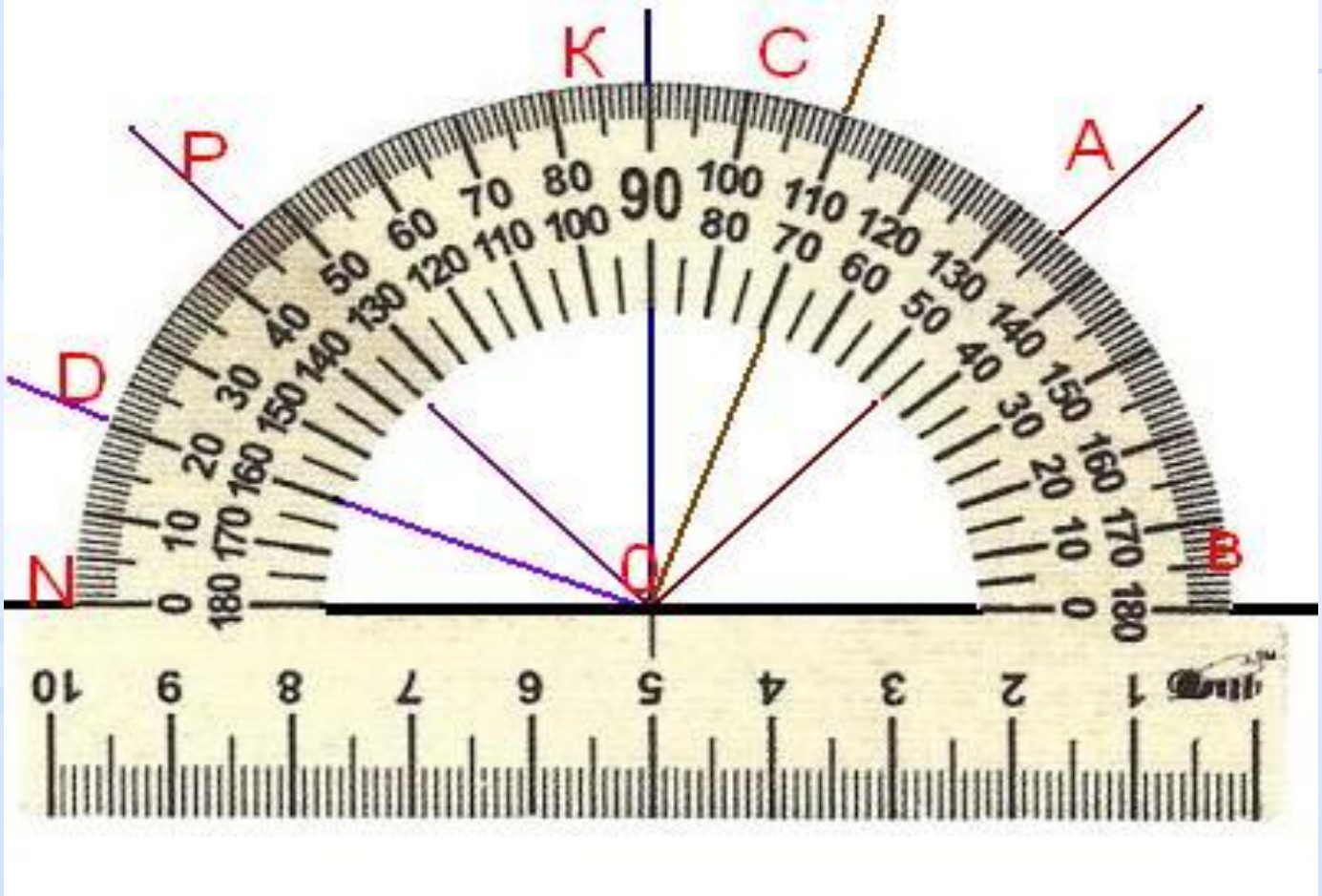

∠ NOB = ___ ∠ BOC = ___ ∠ BOP = ___ ∠ DOP = ___

∠ BOA = ___ ∠ BOK = ___ ∠ BOD = ___ ∠ NOD = ___

Проверь себя.

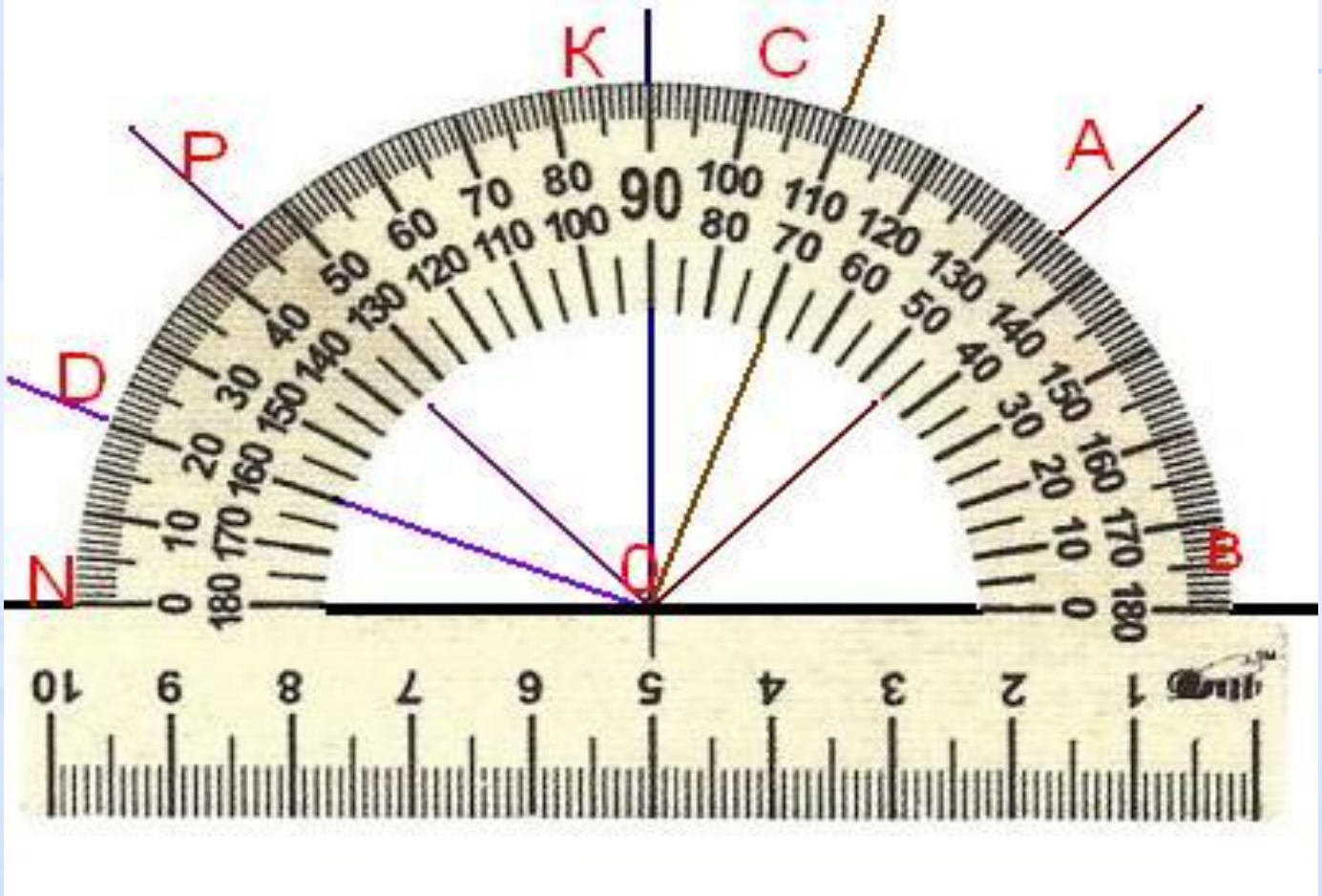

$\angle NOB = 180°$ $\angle BOC = 70°$ $\angle BOP = 135°$ $\angle DOP = 25°$

$\angle BOA = 45°$ $\angle BOK = 90°$ $\angle BOD = 160°$ $\angle NOD = 20°$

Алгоритм построения угла:

1) Начертить луч.
2) Совместить центр транспортира с началом луча так, чтобы луч проходил через начало отсчета на шкале транспортира.
3) Найти на нужном ряду необходимое значение угла и поставить на бумаге точку.
4) Соединить начало луча с отмеченной точкой.
5) Проверить вид угла, который нужно построить. Искомый угол построен.

Построение углов

60°

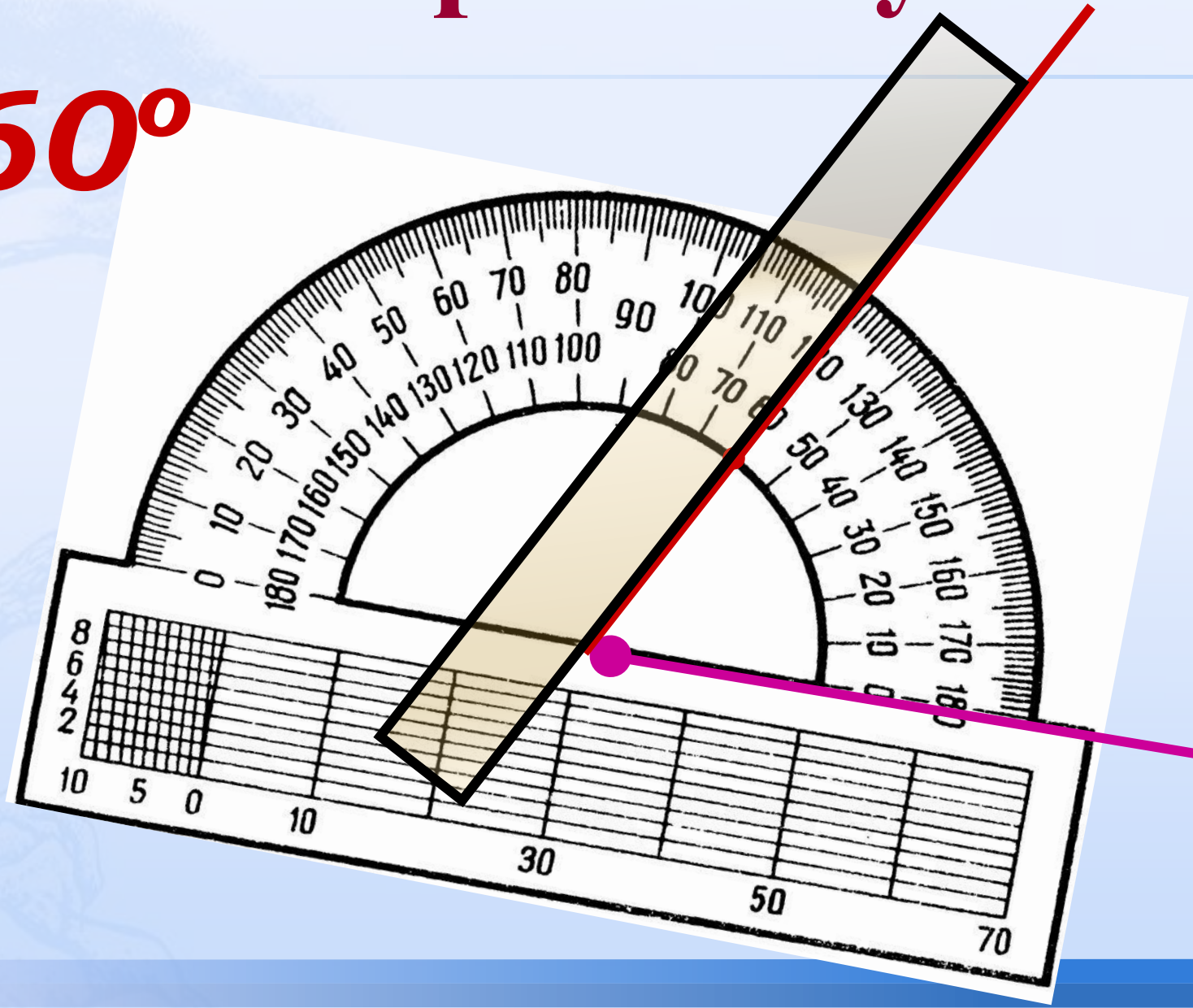

Построение углов

136°

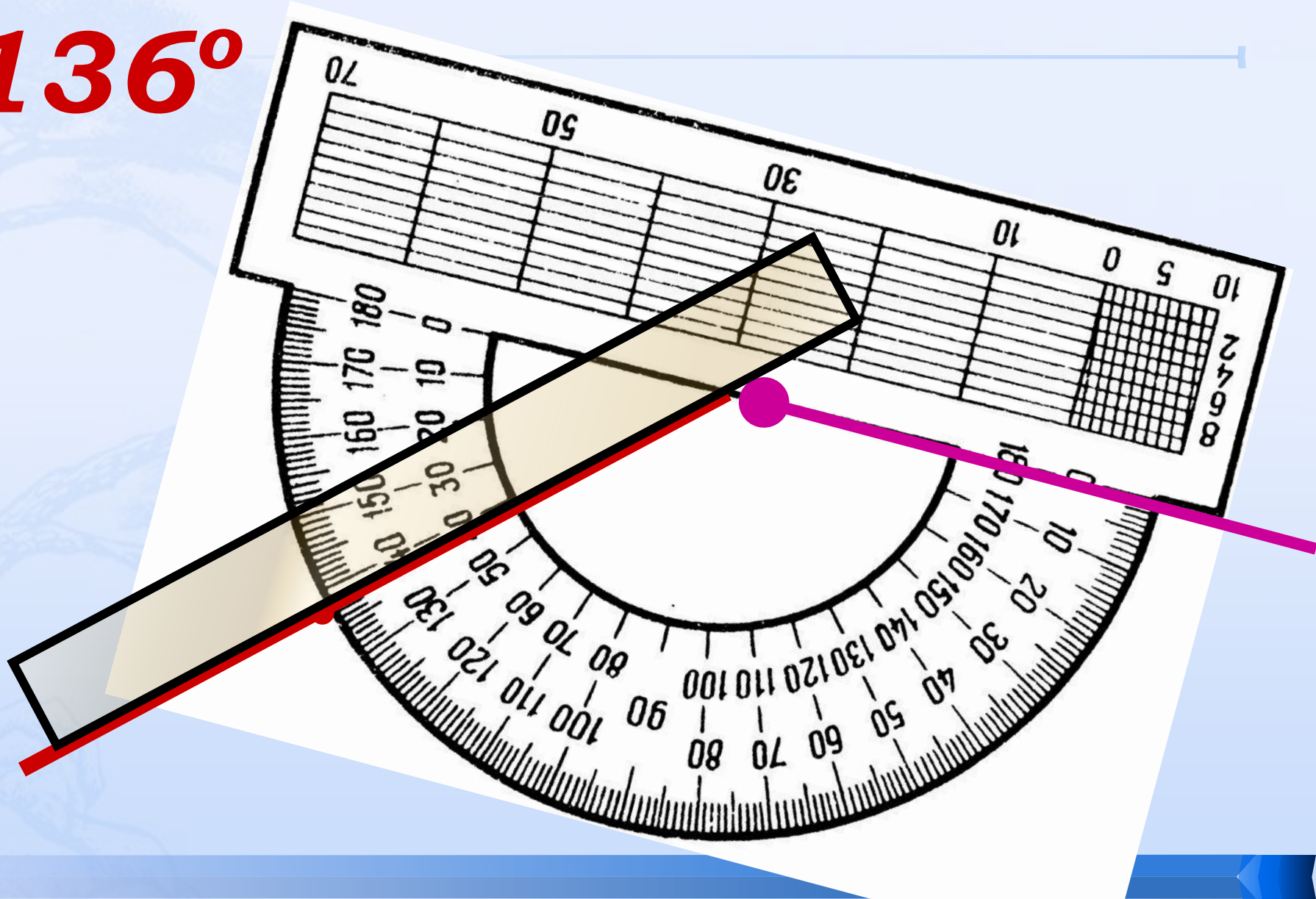

Построение углов

90°

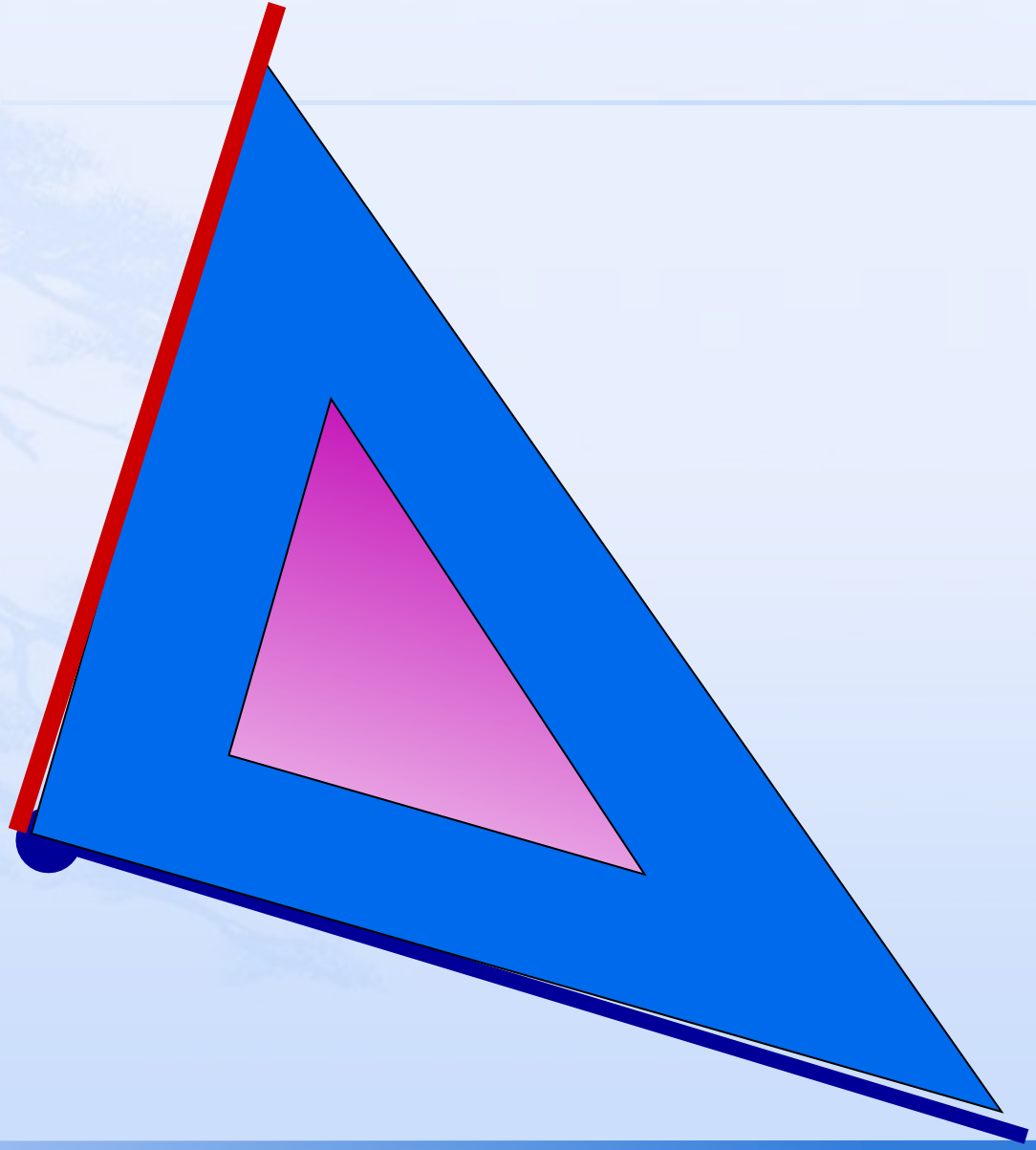

Лёша

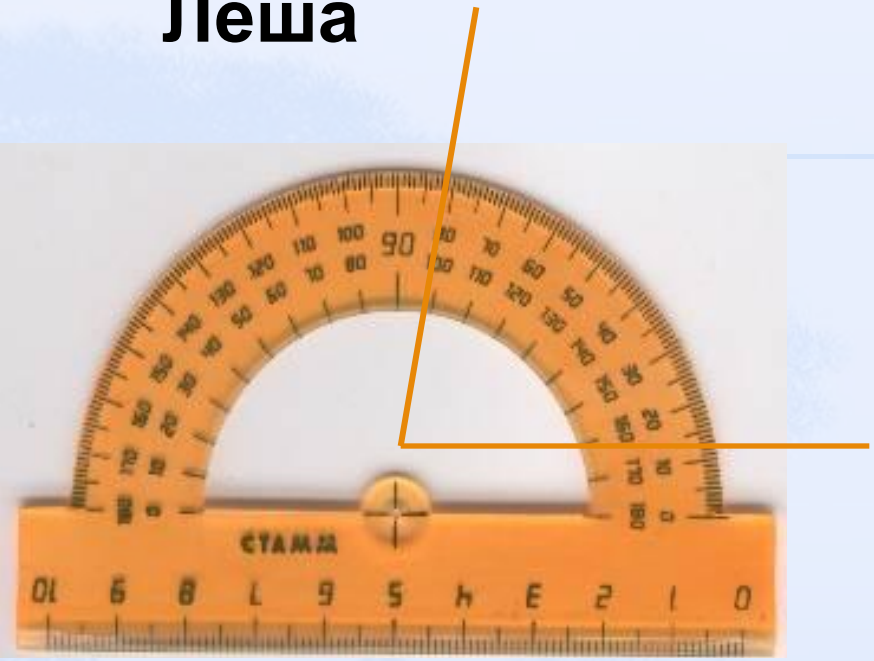

Ваня

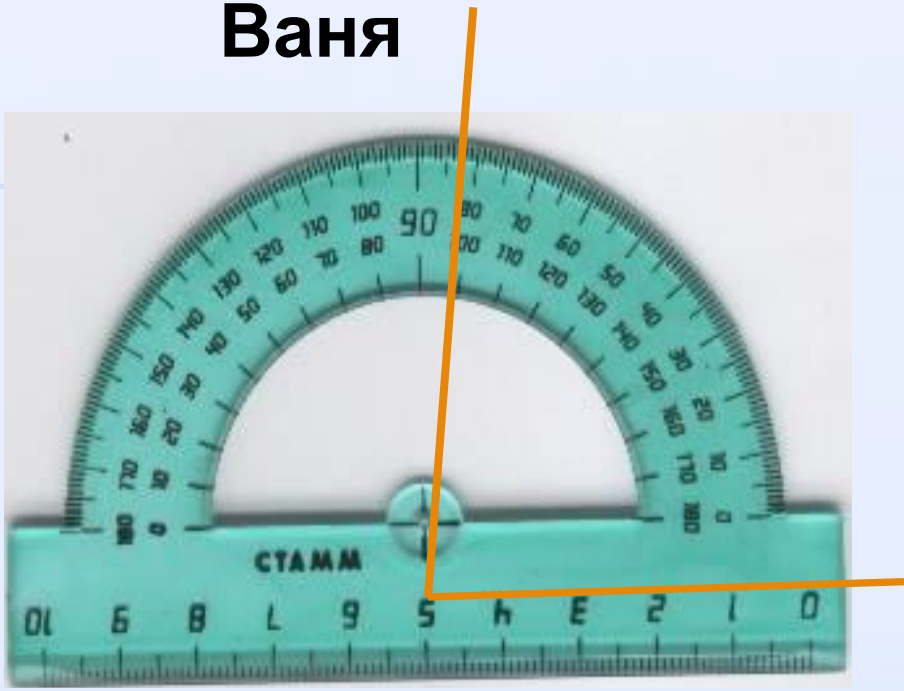

Задание №1.

Леша и Ваня измеряли один и тот же угол, но получили разные ответы. Определи по рисунку, кто из них прав.

ЗАДАНИЕ №2.

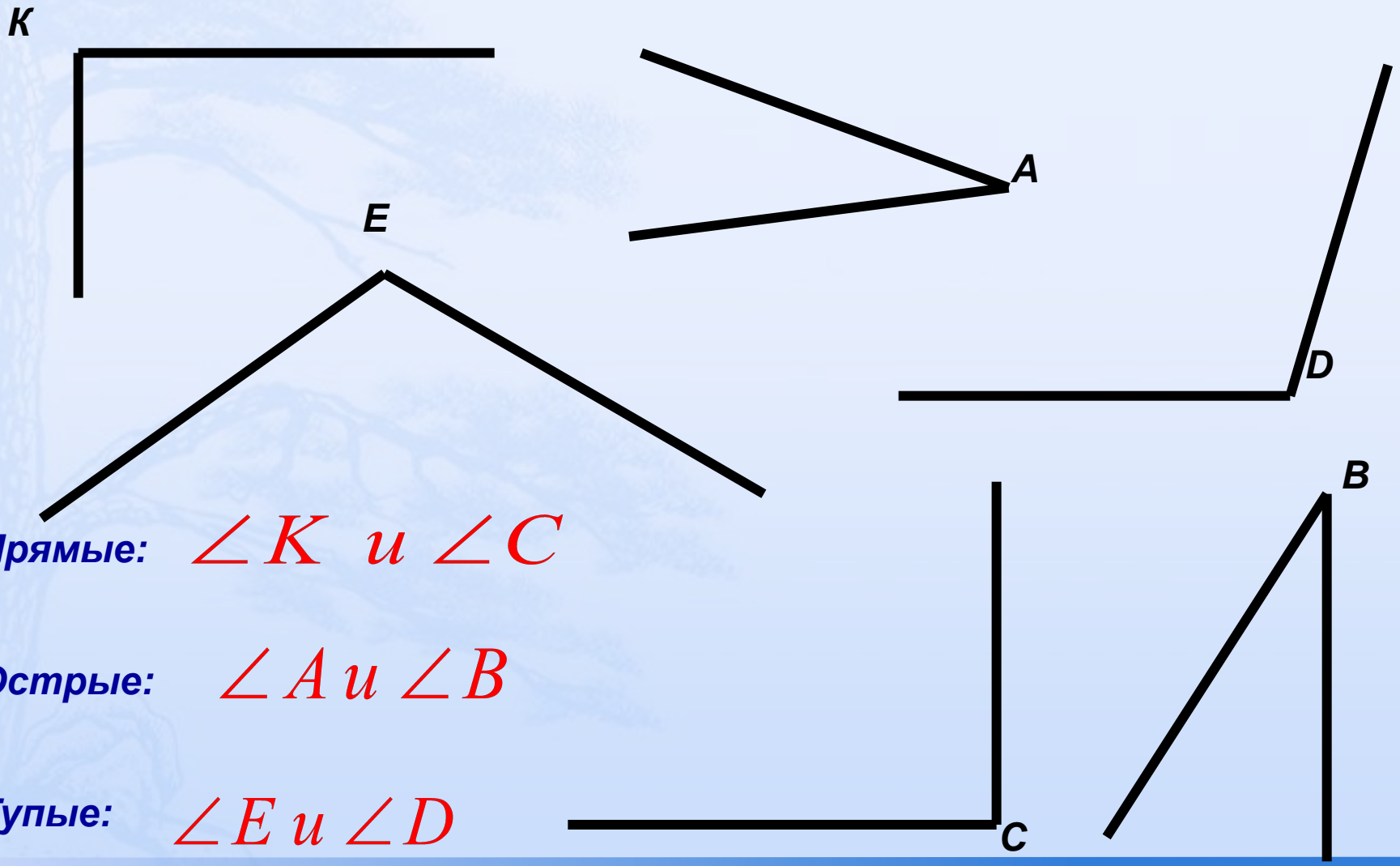

Найдите на рисунке острые, прямые и тупые углы.

Прямые: $\angle K$ и $\angle C$

Острые: $\angle A$ и $\angle B$

Тупые: $\angle E$ и $\angle D$

Работа в парах

Задание:

1. ***Постройте острый угол. Измерьте его. Поменяйтесь с соседом по парте тетрадями. Проверьте работу друг друга.***
2. ***Сделайте то же задание, построив тупой угол.***
3. ***Постройте угол в 78°. Запишите вид построенного угла. Попросите соседа по парте проверить ваше построение.***
4. ***Сделайте то же задание, построив углы в 145° и 90°.***

ДОМАШНЕЕ ЗАДАНИЕ:

№ 424, 425,

№ 432, 1096(а, б) на стр. 246

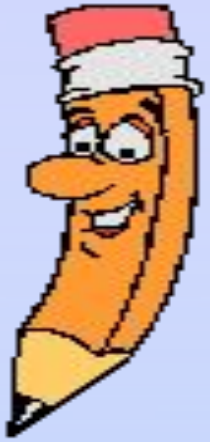

Спасибо за урок! Молодцы!