Устный счёт

Учитель начальных классов
Хадипаш Асиет Адамовна

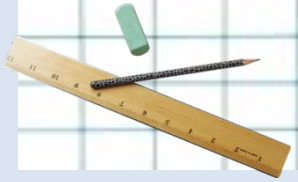

Вычисли.
Проверь себя, нажав на звёздочку.

220x3+340= 1000

3000+(6400:8)= 3800

6000-(2000-60x3)= 4180

1000-(200+210:3)= 730

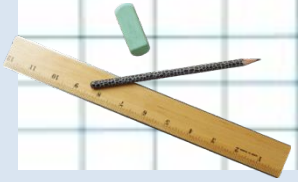

В нижнем левом углу экрана
выбери фломастер.
Запиши
нужную цифру в синих квадратах.

7 3 21 7 x 28 20 + 48 8 + 6 4 : 24 22 x 46 20 + 66 10 + 56 8 - 7 :

Проверь себя, щёлкнув по слайду.

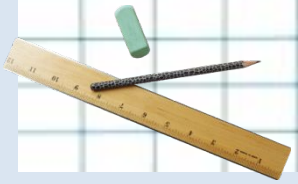

Вычисли:

96:4

а)24

б)92

г) 26

в) 34

Вычисли:

72:4

а) 68

б)28

в)18

г)16

Верный ответ -

Если утверждение верно, поставь в синем овале фломастером +, если неверно -

Если с=54, то с:6=9 +

Если С=6, то 5хС=35 -

Если с=9, то 18: с=2 +

Если с=12, то с+10=22 +

Если с=15, то 18-с=2 -

Если А=15, С=3, то АхС=48 -

Если а=19,с=31, то а+с=50 +

Если а=65,с=26, то а-с=39 +

Если а=72,с=8, то а:с=9 +

Если а=54,с=28, то а-с=20 -

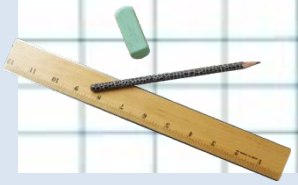

Какое из этих чисел наименьшее?

а)12345
6

б)102345

в)123450

Щёлкни по цифре, верный ответ -

Масса свёклы в каждом ящике 18 кг, а масса каждого ящика 2 кг. Чему равна масса 5 ящиков со свёклой?

1)90кг

2)10кг

3)100кг

4)96кг

Ребята смотрели спектакль в школьном зале. В трёх рядах сидели по 15 человек и ещё в одном ряду 12 человек. Сколько ребят смотрело спектакль?

1) 45человек

2) 27 человек

3)60 человек

4)57 человек

Молодцы!!

!