Интеллектуальная игра «Лучший математик»

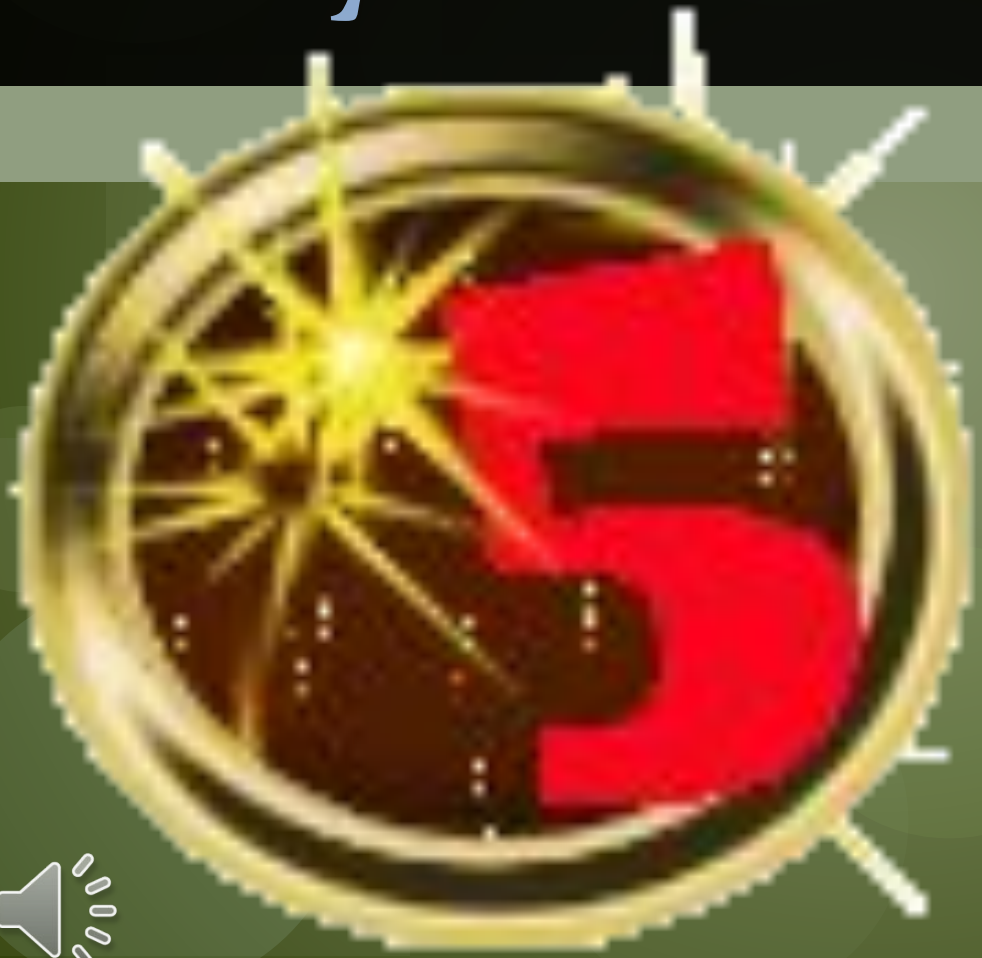

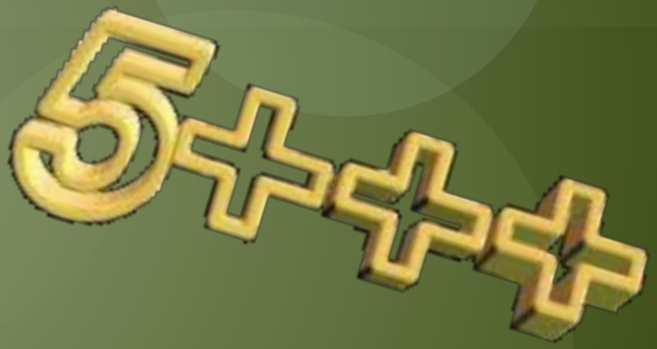

1 тур

Ответив верно на **4** вопроса вы получаете «несгораемую» оценку **«тройку»**

Вопрос № 1

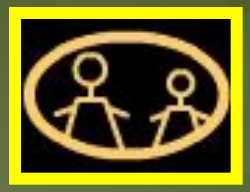
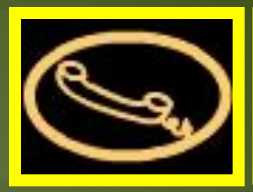
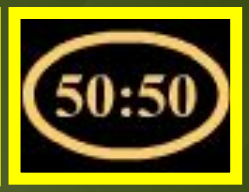

… САПОГА – ПАРА.

А ЧЕТЫРЕ

Г ДВА

В ТРИ

Д ПЯТЬ

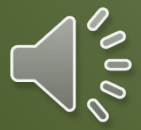

ВЕРНО!!!
ТАК ДЕРЖАТЬ!

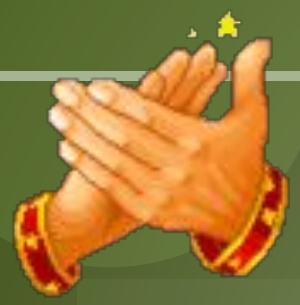

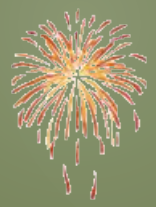

НЕВЕРНО!

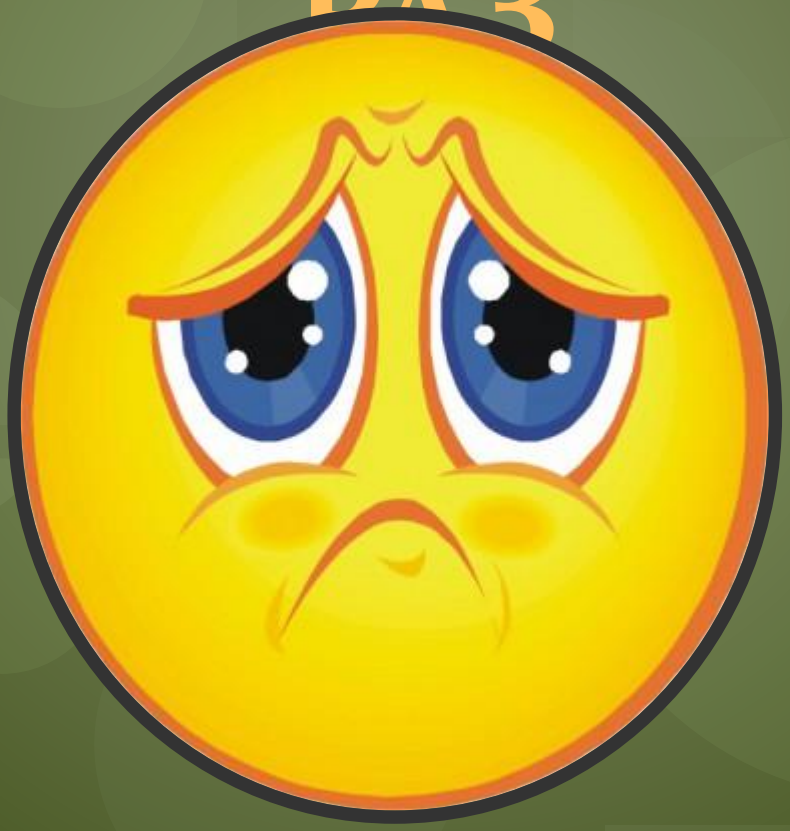

ПОДУМАЙ ЕЩЁ РАЗ

Помощь класса

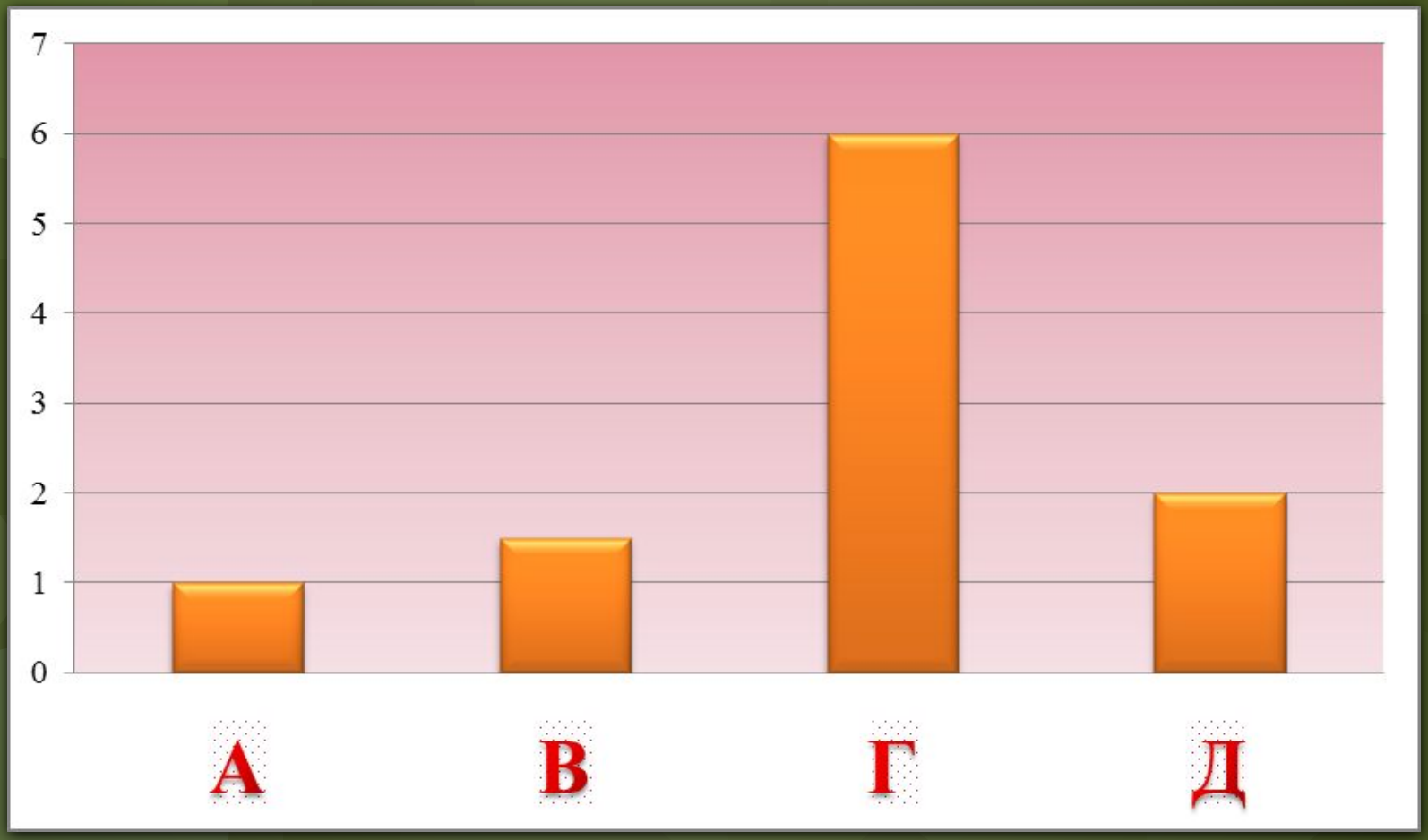

Ответ друга

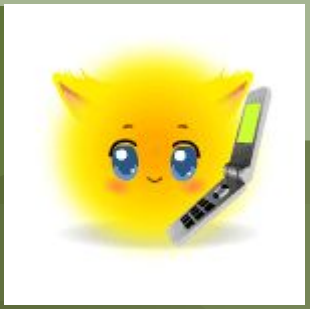

Г ДВА

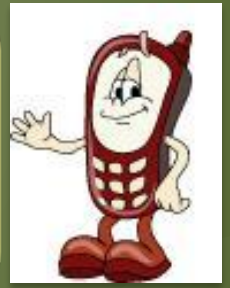

Вопрос № 1

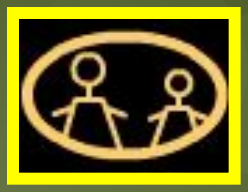
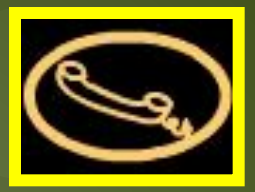
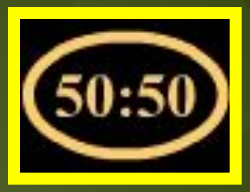

… САПОГА – ПАРА.

А ЧЕТЫРЕ

Г ДВА

Вопрос № 2

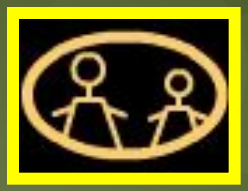
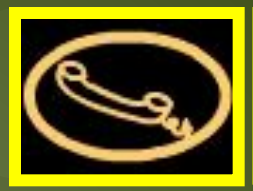
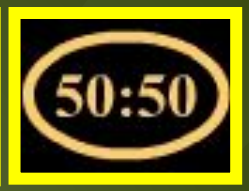

Сколько ушей у трех мышей?

А ЧЕТЫРЕ

Г ШЕСТЬ

В ТРИ

Д ВОСЕМЬ

ВЕРНО!!!
ТАК ДЕРЖАТЬ!

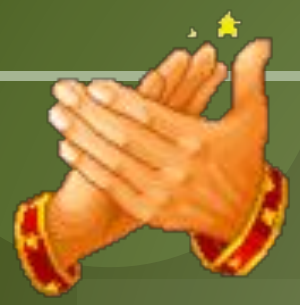

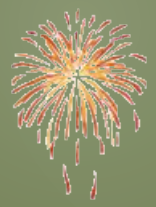

НЕВЕРНО!
ПОДУМАЙ ЕЩЁ РАЗ

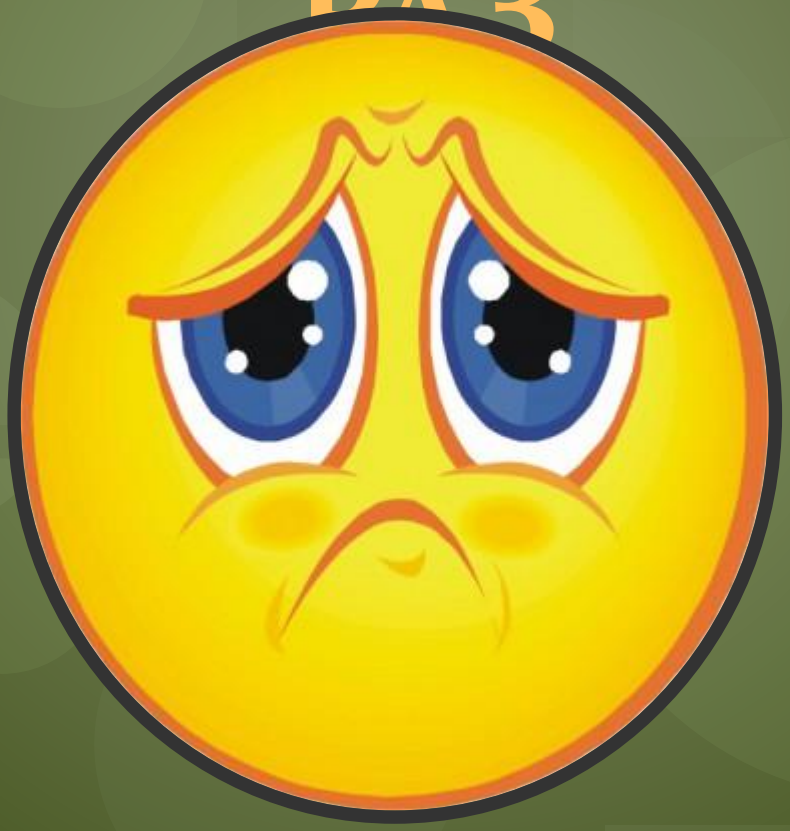

Помощь класса

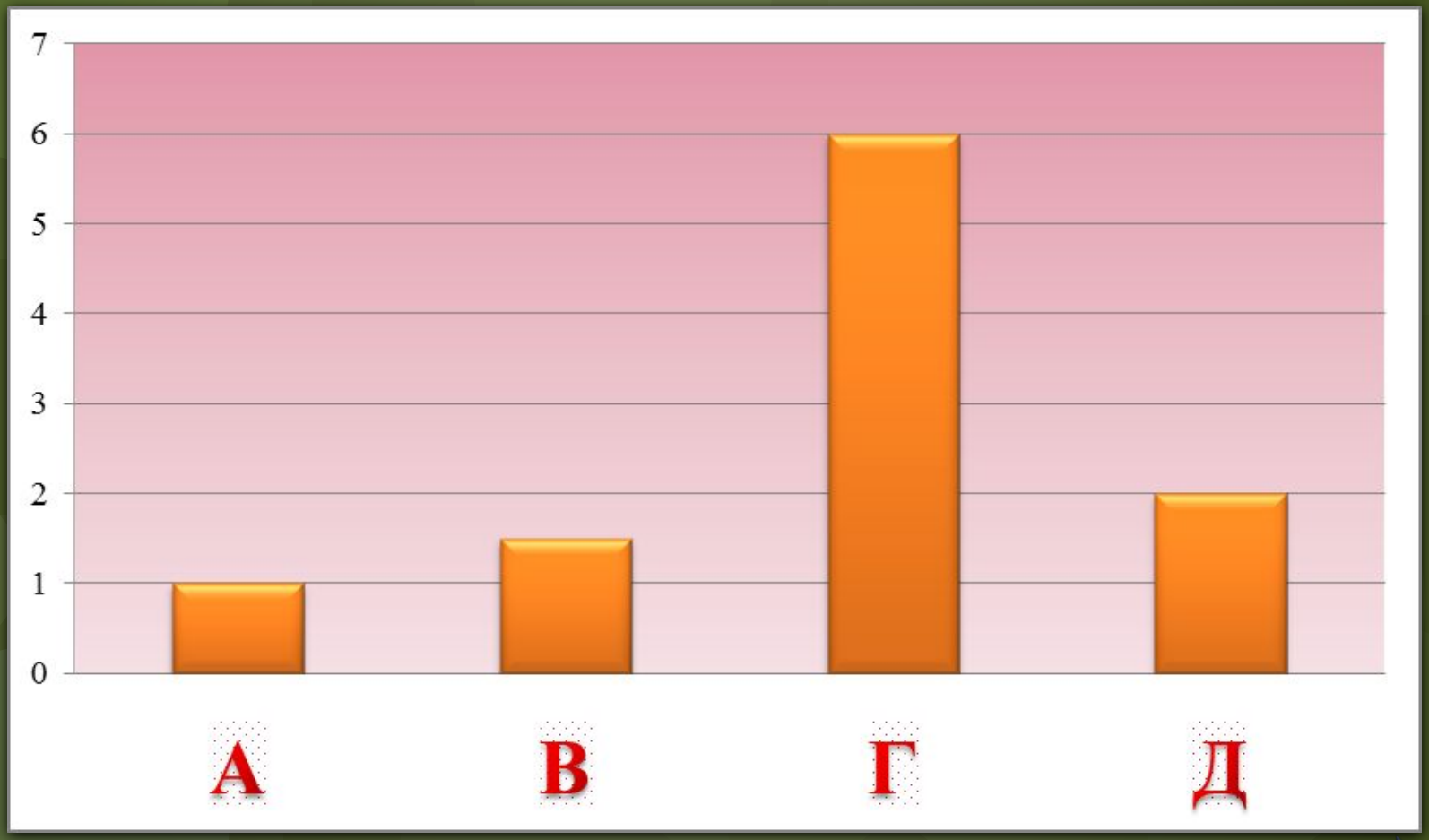

Ответ друга

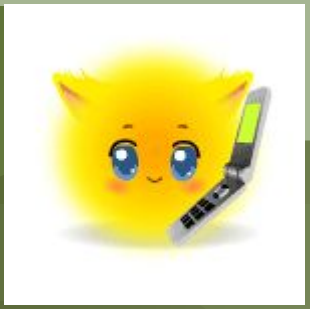

Г ШЕСТЬ

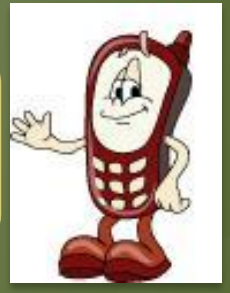

Вопрос № 2

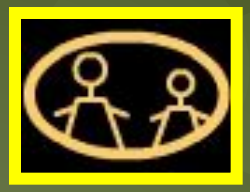
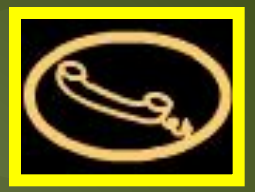
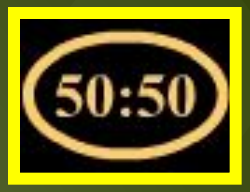

Сколько ушей у трех мышей?

А ЧЕТЫРЕ

Г ШЕСТЬ

Вопрос № 3

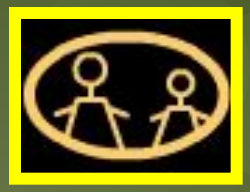
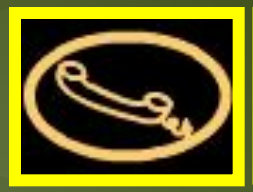
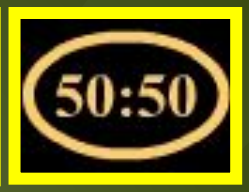

На столе лежит 2 яблока и 4 груши.
Сколько всего овощей на столе?

А ШЕСТЬ

Г ЧЕТЫРЕ

В ДВА

Д НОЛЬ

ВЕРНО!!!

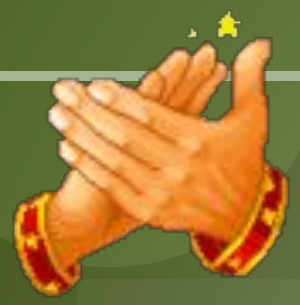

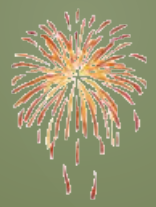

ТАК ДЕРЖАТЬ!

НЕВЕРНО!

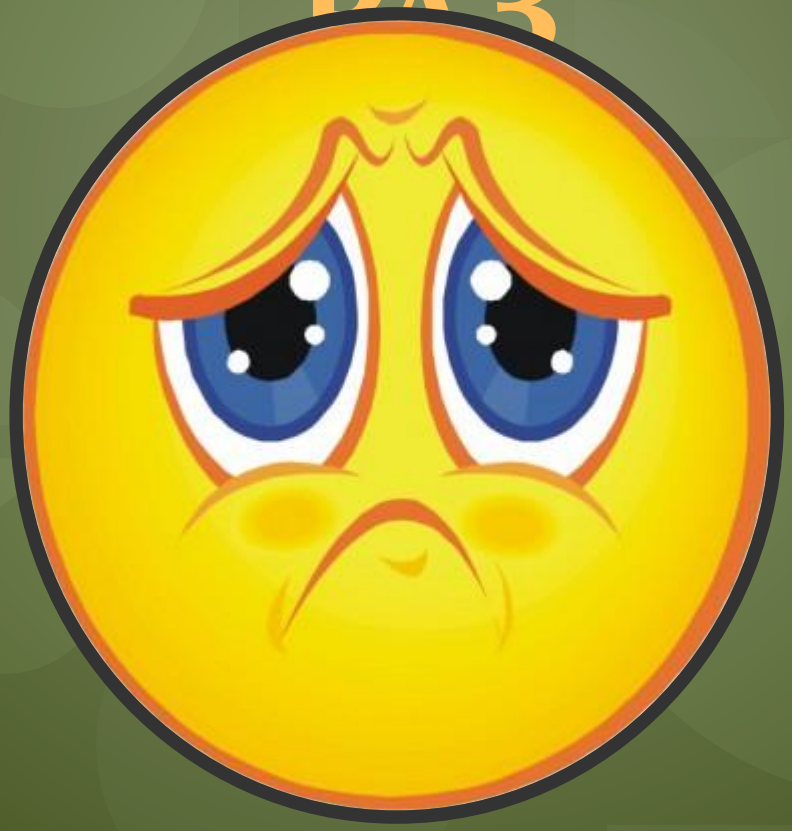

ПОДУМАЙ ЕЩЁ РАЗ

Ответ друга

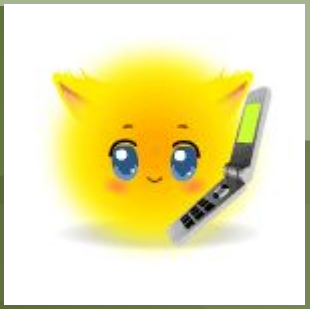

Д НОЛЬ

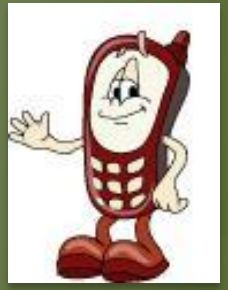

Вопрос № 3

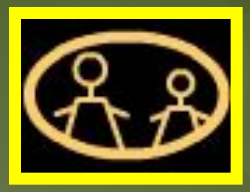
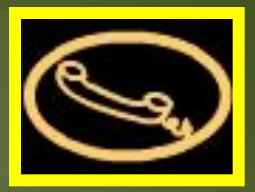
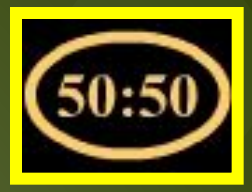

На столе лежит 2 яблока и 4 груши. Сколько всего овощей на столе?

А ШЕСТЬ

Д НОЛЬ

Помощь класса

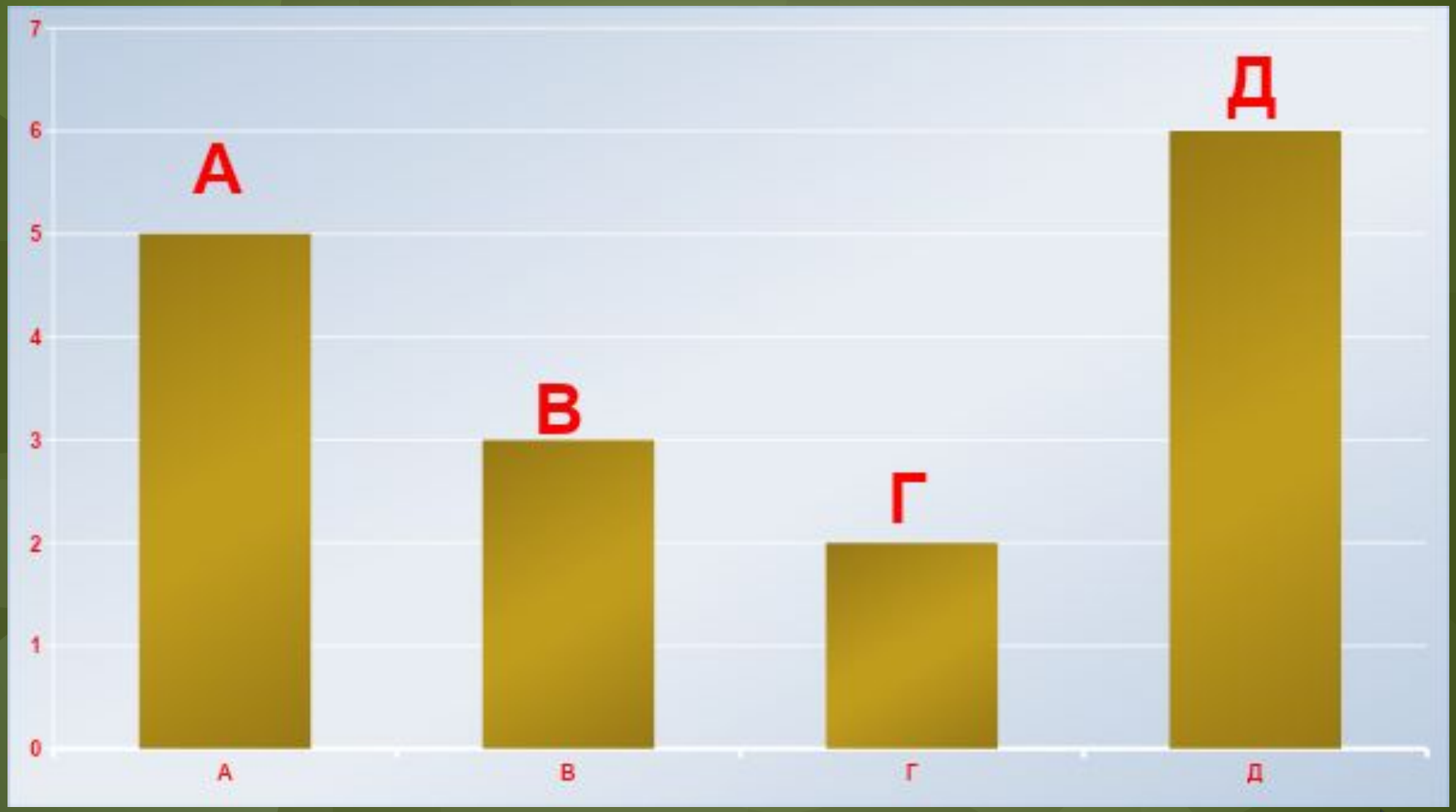

Вопрос № 4

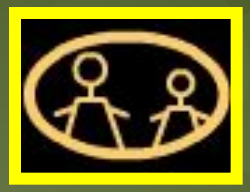
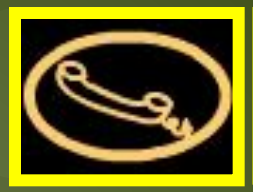
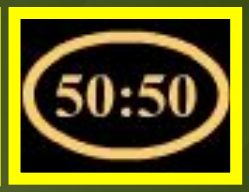

Сколько козлят было у многодетной козы из сказки?

А ШЕСТЬ

Г СЕМЬ

В ДВА

Д ВОСЕМЬ

ВЕРНО!!!
ТАК ДЕРЖАТЬ!

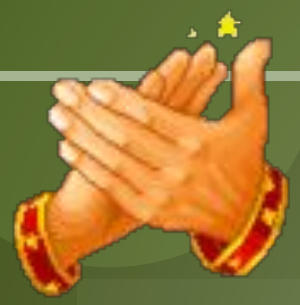

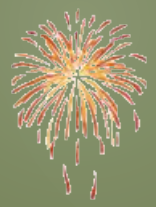

НЕВЕРНО!
ПОДУМАЙ ЕЩЁ РАЗ

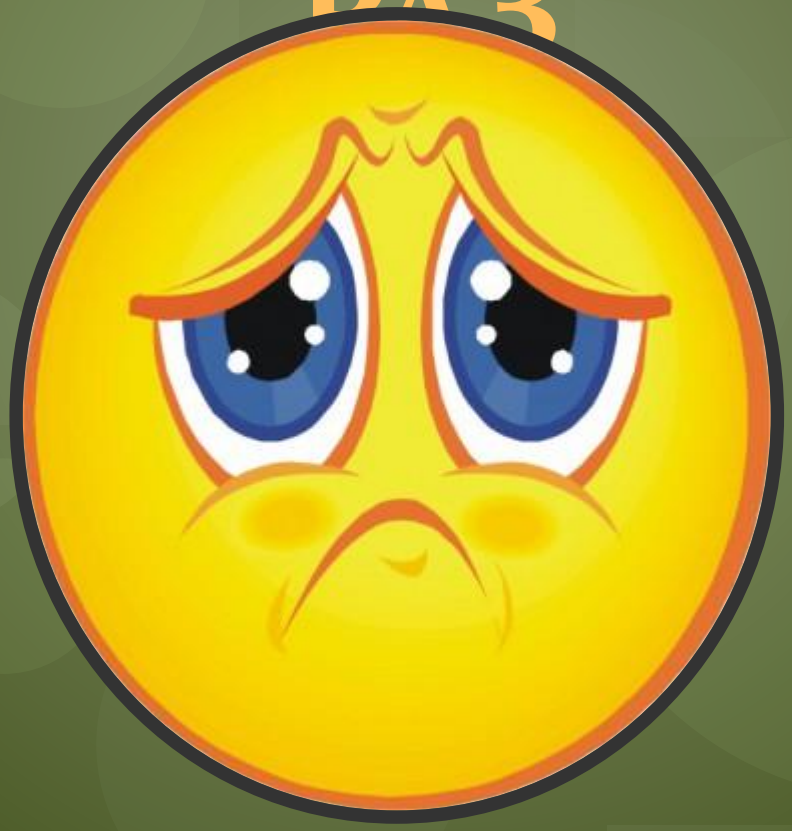

Ответ друга

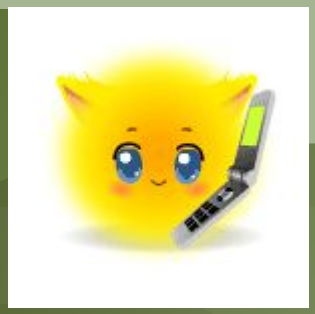

А ШЕСТЬ

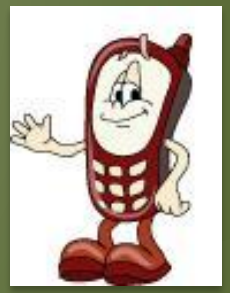

Вопрос № 4

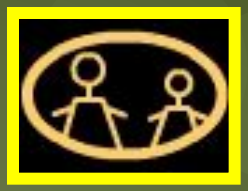
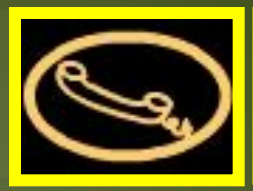
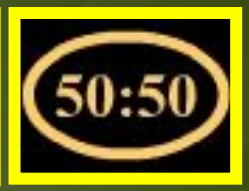

Сколько козлят было у многодетной козы из сказки?

Г СЕМЬ

В ДВА

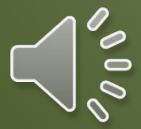

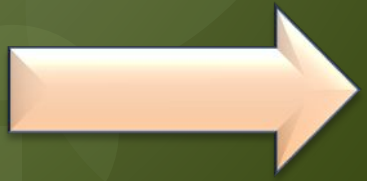

Помощь класса

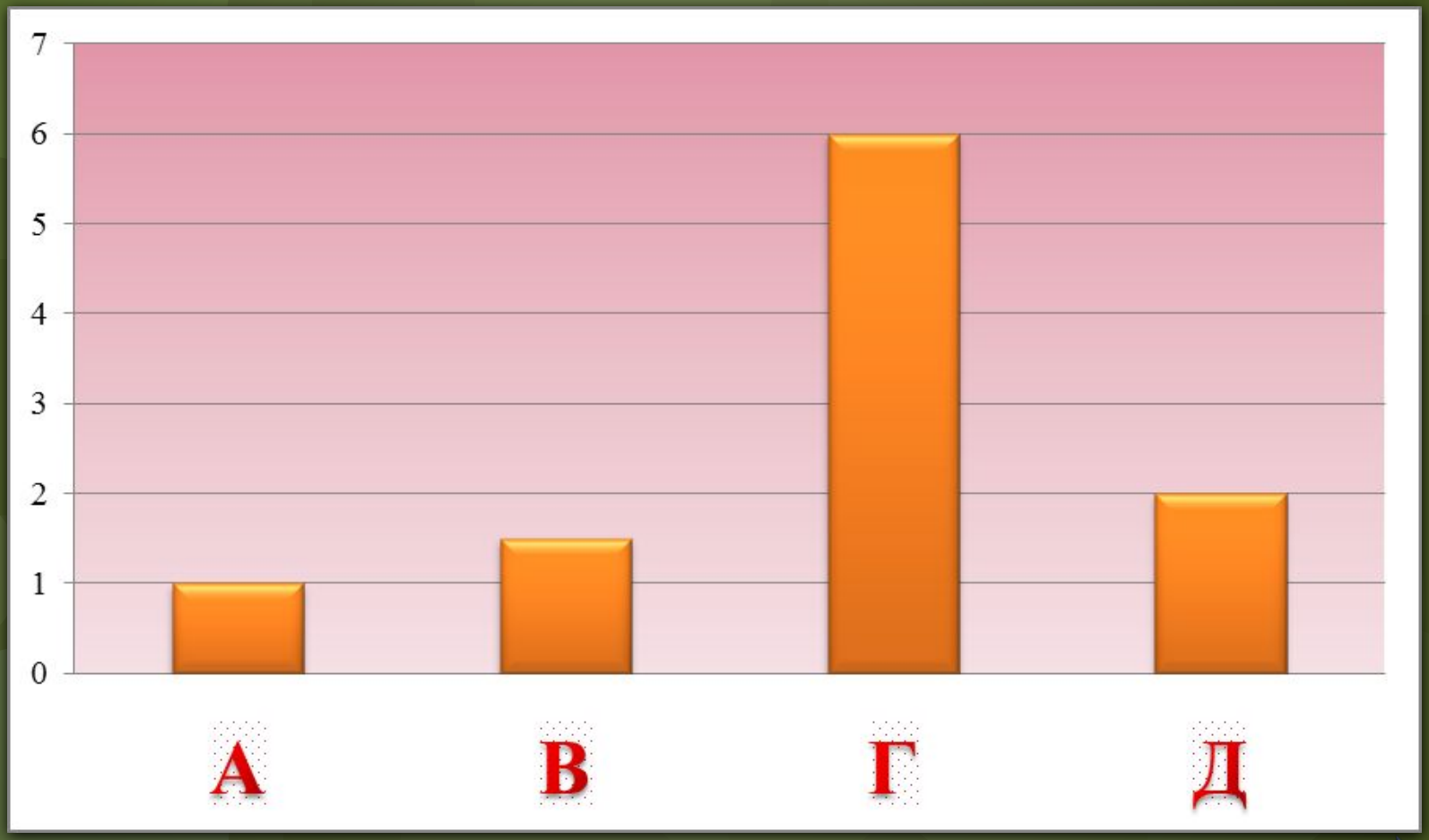

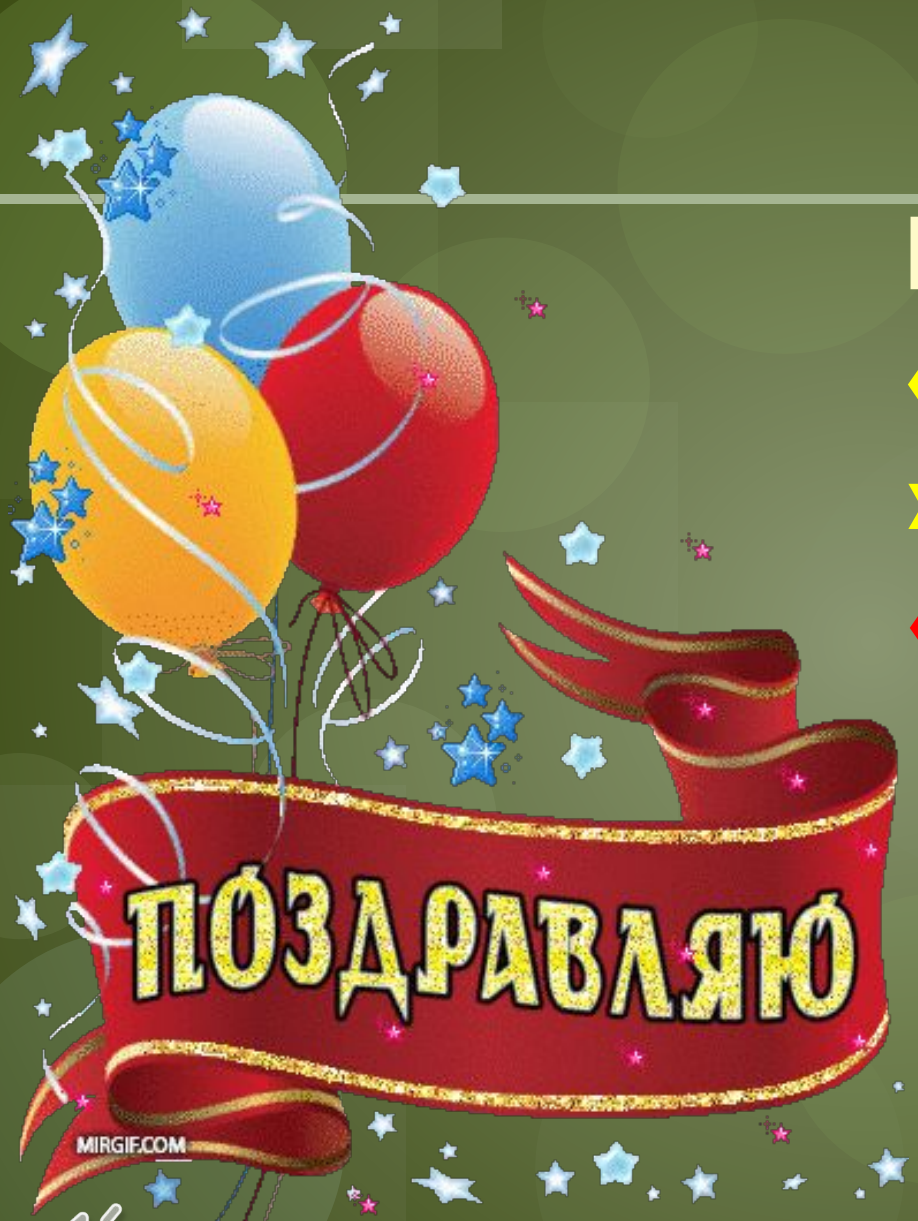

ВЫ получили **«несгораемую»** оценку «ТРОЙКУ»!!!

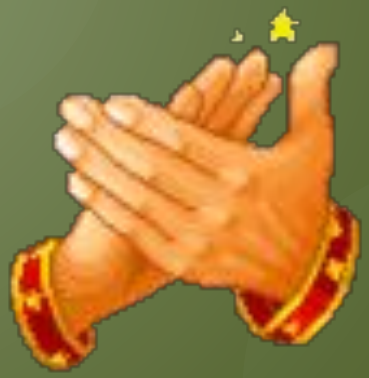

2 тур

Ответив верно на **6** вопросов вы получаете «несгораемую» оценку **«четвёрку»**

Вопрос № 1

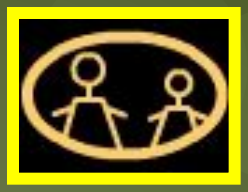
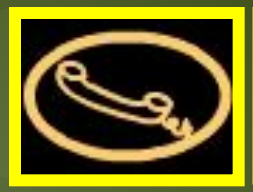
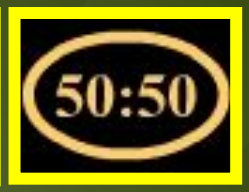

Сумма наибольшего двузначного и наименьшего однозначного числа

А 99

Г 9

В 100

Д 10

ВЕРНО!!!
ТАК ДЕРЖАТЬ!

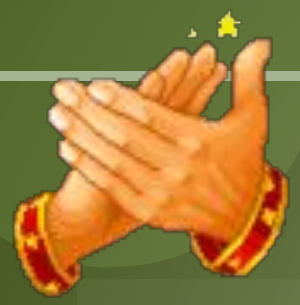

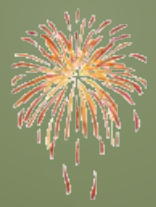

НЕВЕРНО!
ПОДУМАЙ ЕЩЁ РАЗ

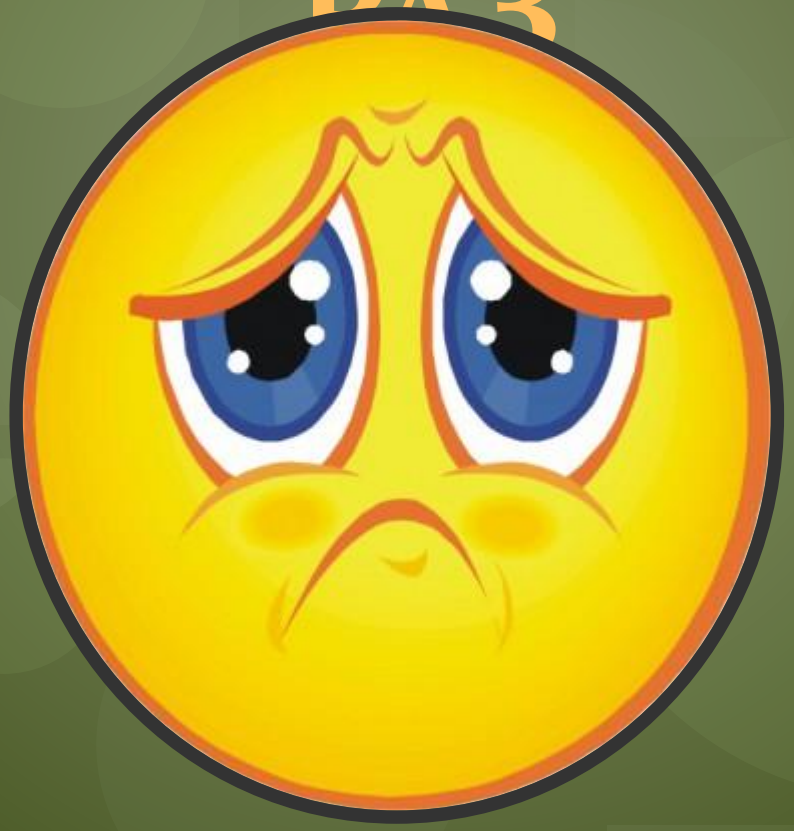

Ответ друга

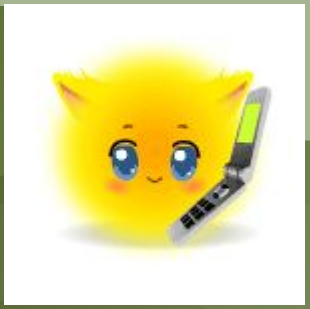

В 100

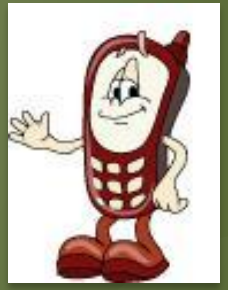

Вопрос № 1

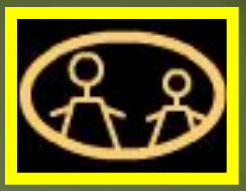
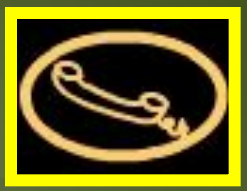
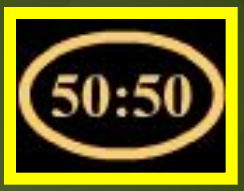

Сумма наибольшего двузначного и наименьшего однозначного числа

В 100

Д 10

Помощь класса

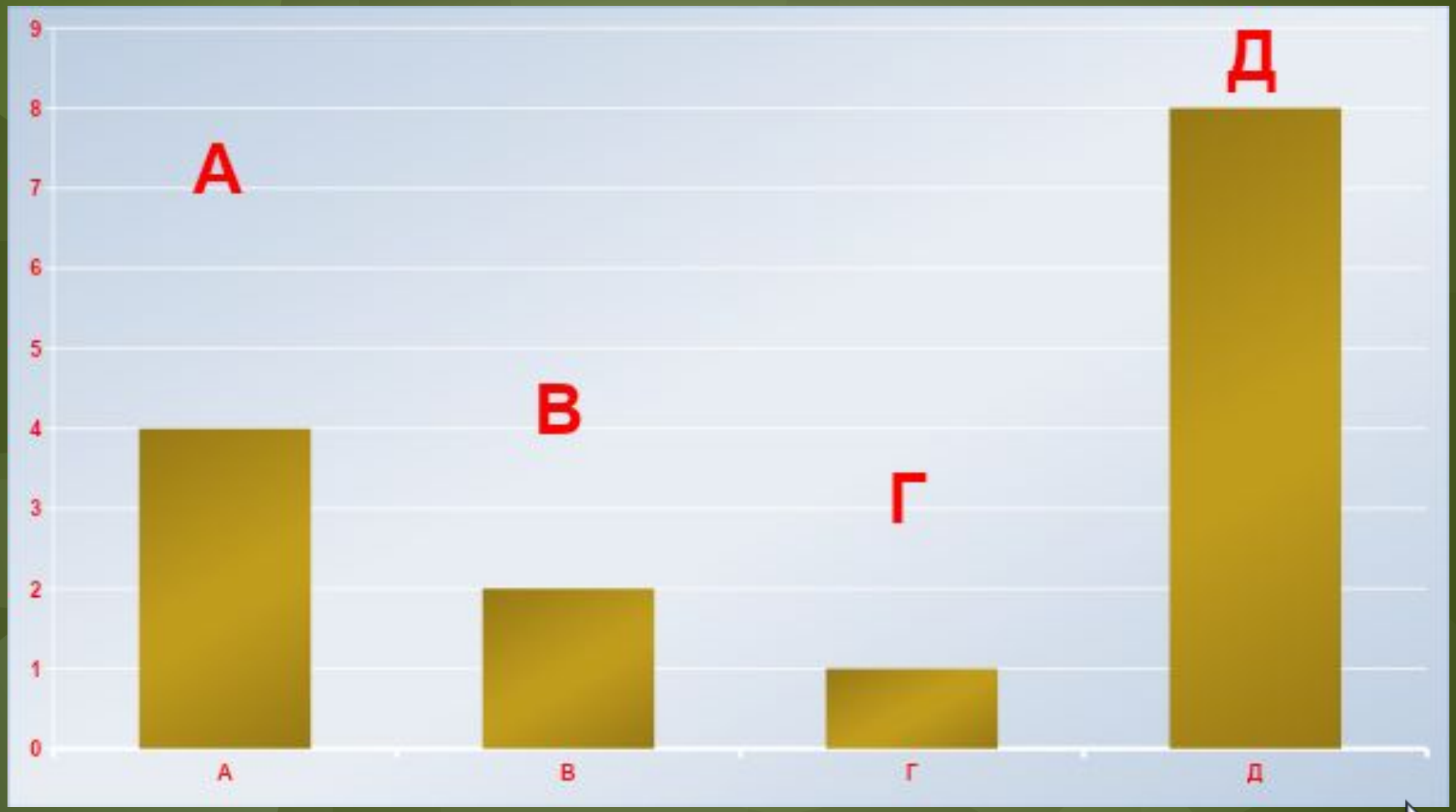

Вопрос № 2

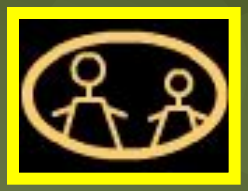
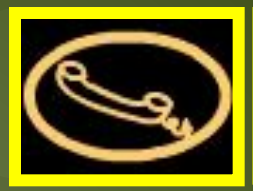
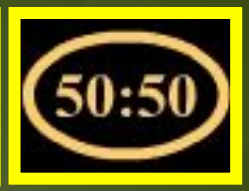

Какое число «лишнее»?

А 10

Г 60

В 66

Д 80

ВЕРНО!!!
ТАК ДЕРЖАТЬ!

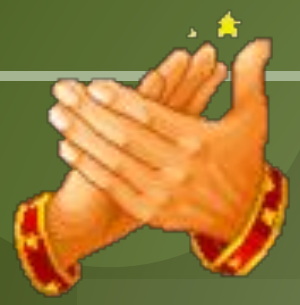

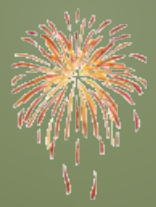

НЕВЕРНО!
ПОДУМАЙ ЕЩЁ РАЗ

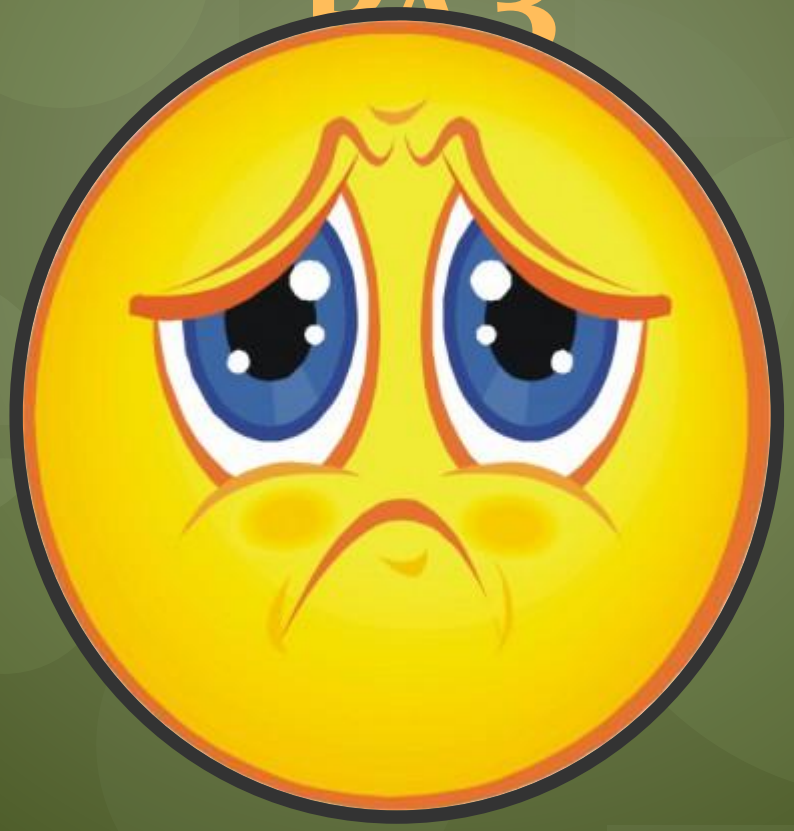

Ответ друга

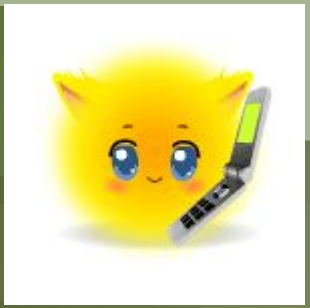

В 66

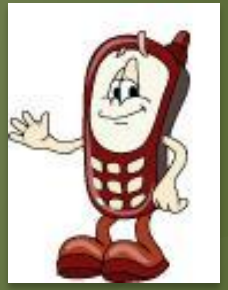

Вопрос № 2

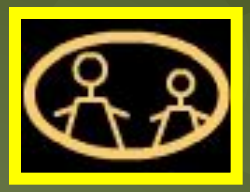
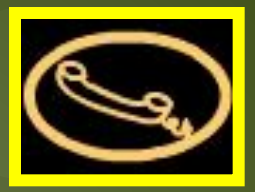
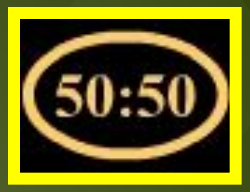

Какое число «лишнее»?

Г 60

В 66

Помощь класса

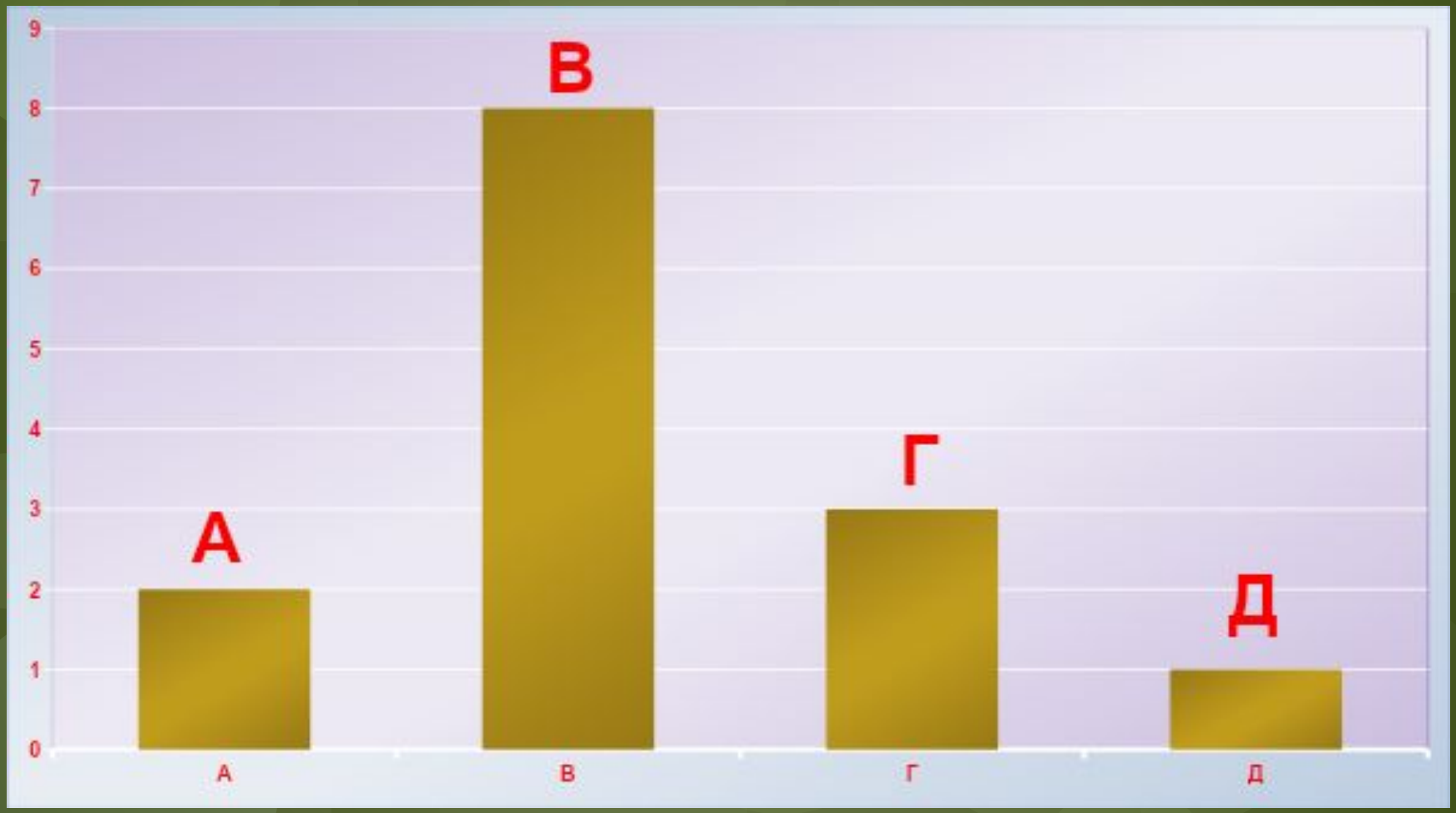

Вопрос № 3

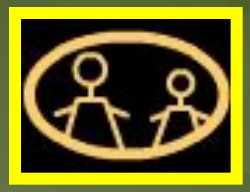
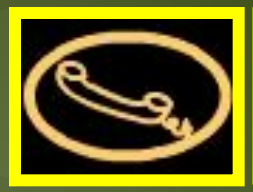
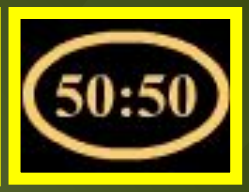

Батон разрезали на три части. Сколько сделали разрезов?

А 3

Г 1

В 2

Д 4

ВЕРНО!!!
ТАК ДЕРЖАТЬ!

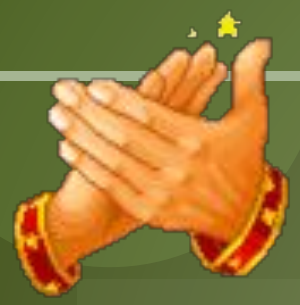

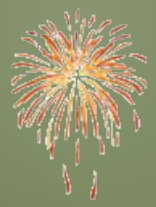

НЕВЕРНО!
ПОДУМАЙ ЕЩЁ РАЗ

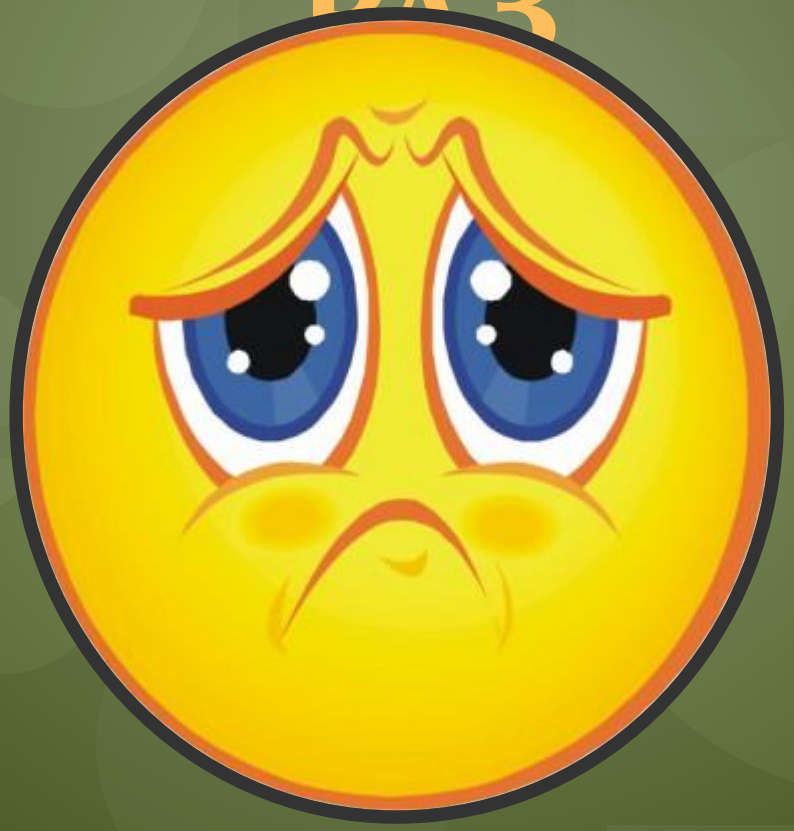

Ответ друга

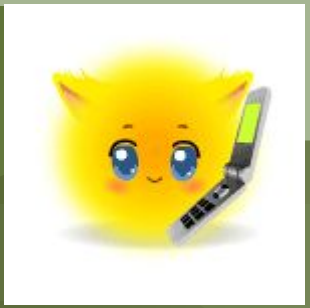

А 3

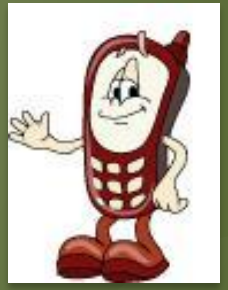

Вопрос № 2

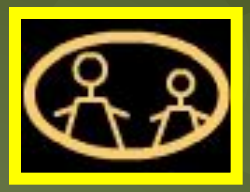
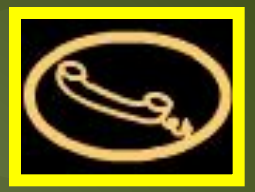
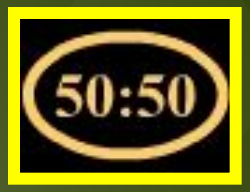

Батон разрезали на три части. Сколько сделали разрезов?

A 3

B 2

Помощь класса

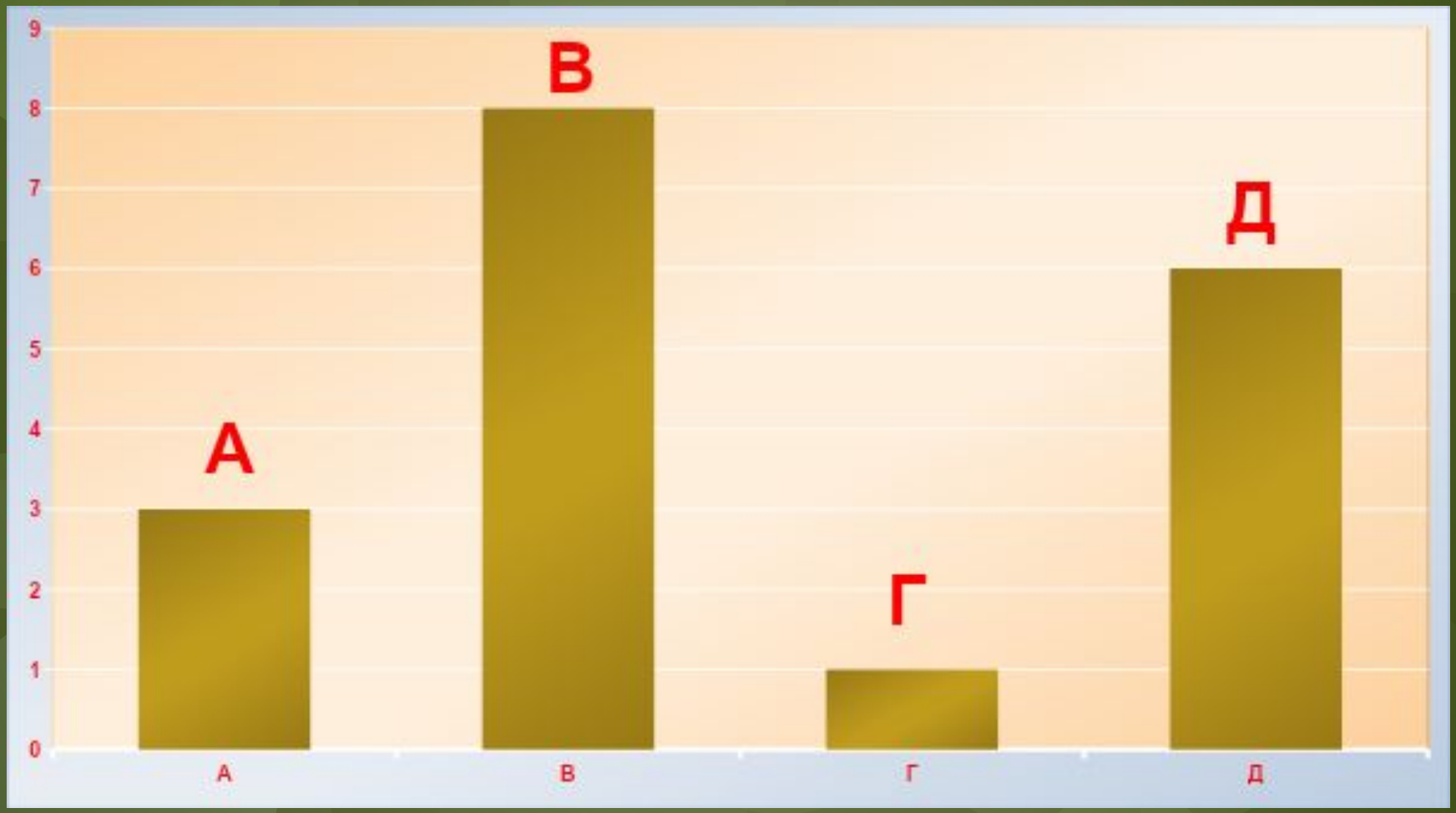

Вопрос № 4

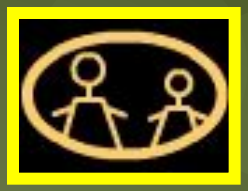
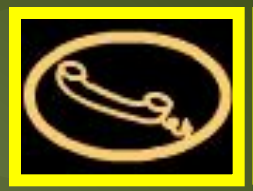
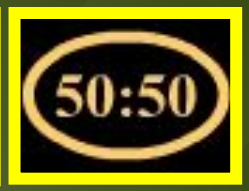

Ты да я, да мы с тобой.
Сколько нас всего?

А 2

Г 3

В 4

Д 1

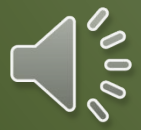

ВЕРНО!!!
ТАК ДЕРЖАТЬ!

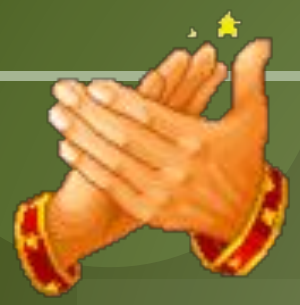

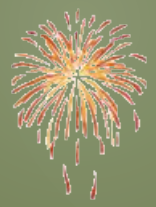

НЕВЕРНО!
ПОДУМАЙ ЕЩЁ РАЗ

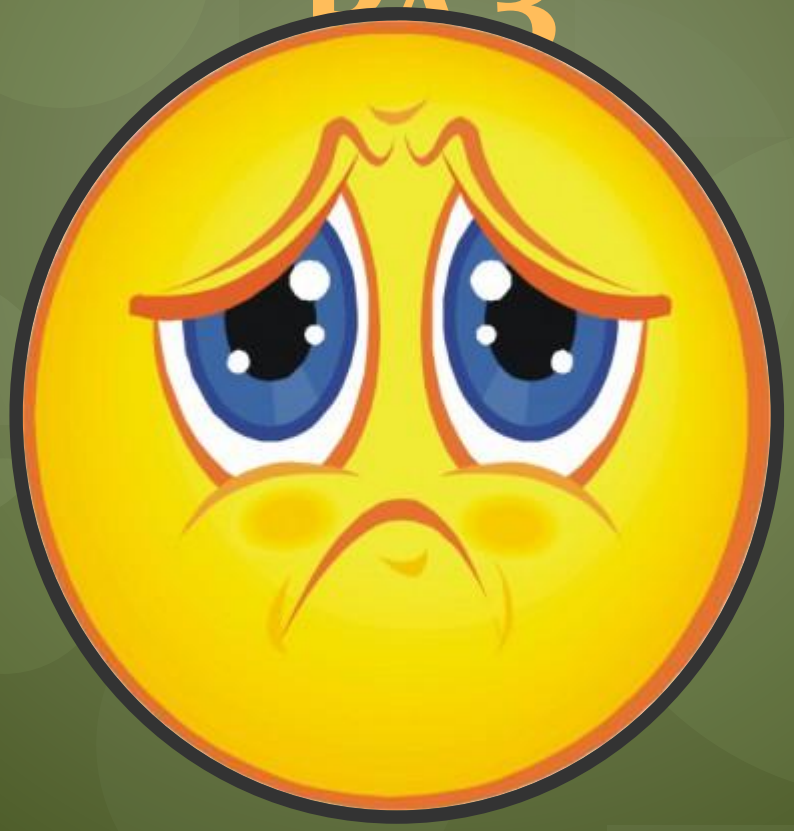

Ответ друга

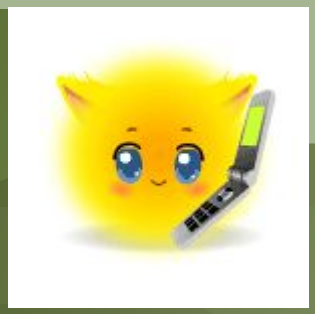

А 2

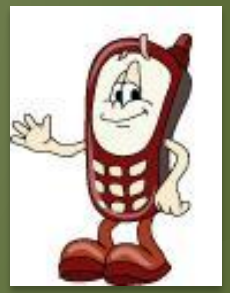

Вопрос № 4

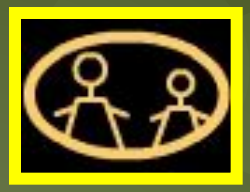
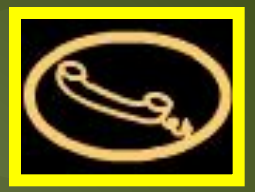
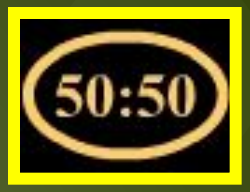

Ты да я, да мы с тобой.
Сколько нас всего?

A 2

B 4

Помощь класса

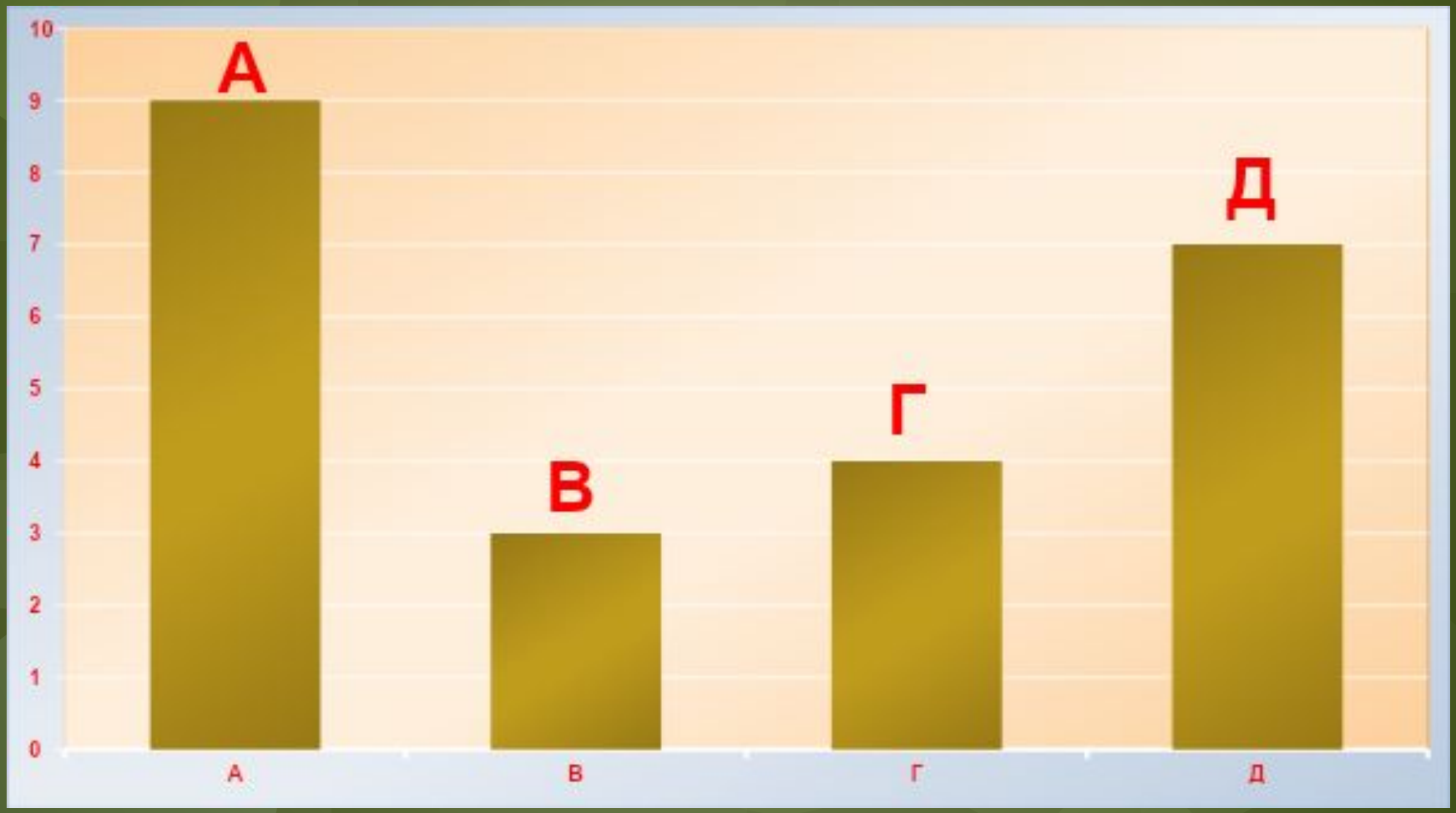

Вопрос № 5

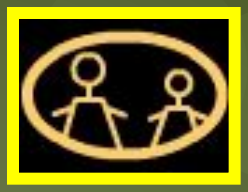
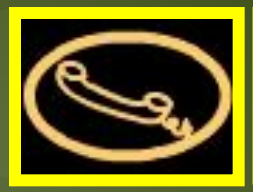
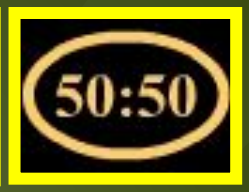

Сколько букв в алфавите?

А 30

Г 33

В 27

Д 15

ВЕРНО!!!
ТАК ДЕРЖАТЬ!

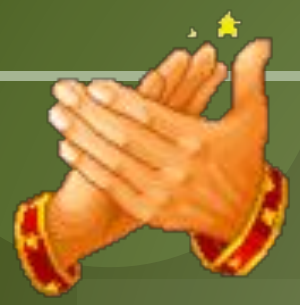

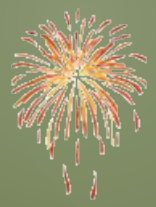

НЕВЕРНО!
ПОДУМАЙ ЕЩЁ РАЗ

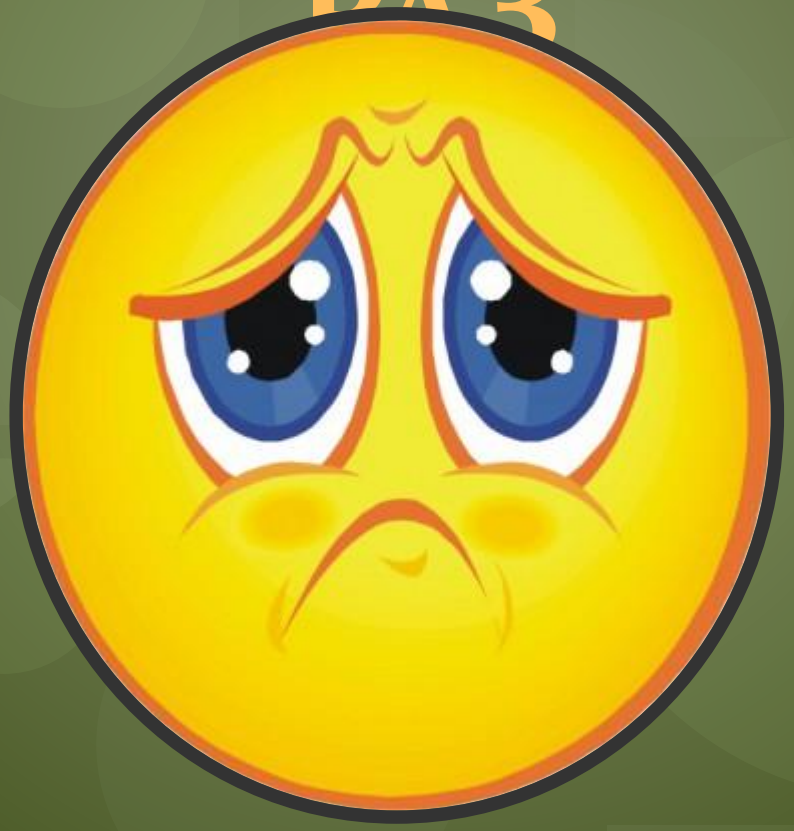

Ответ друга

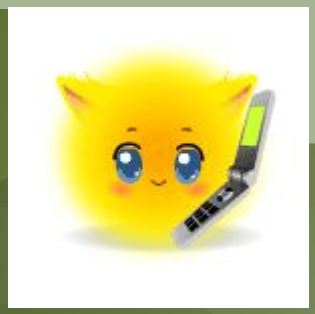

Г 33

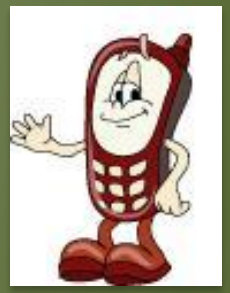

Вопрос № 5

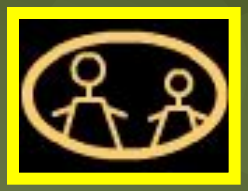
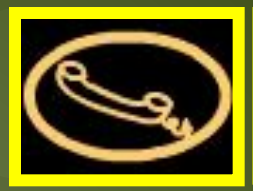
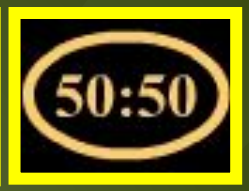

Сколько букв в алфавите?

Г 33

В 27

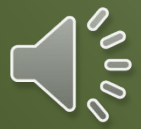

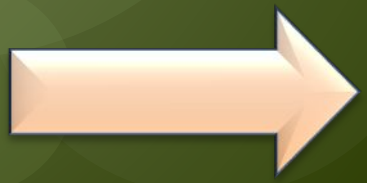

Помощь класса

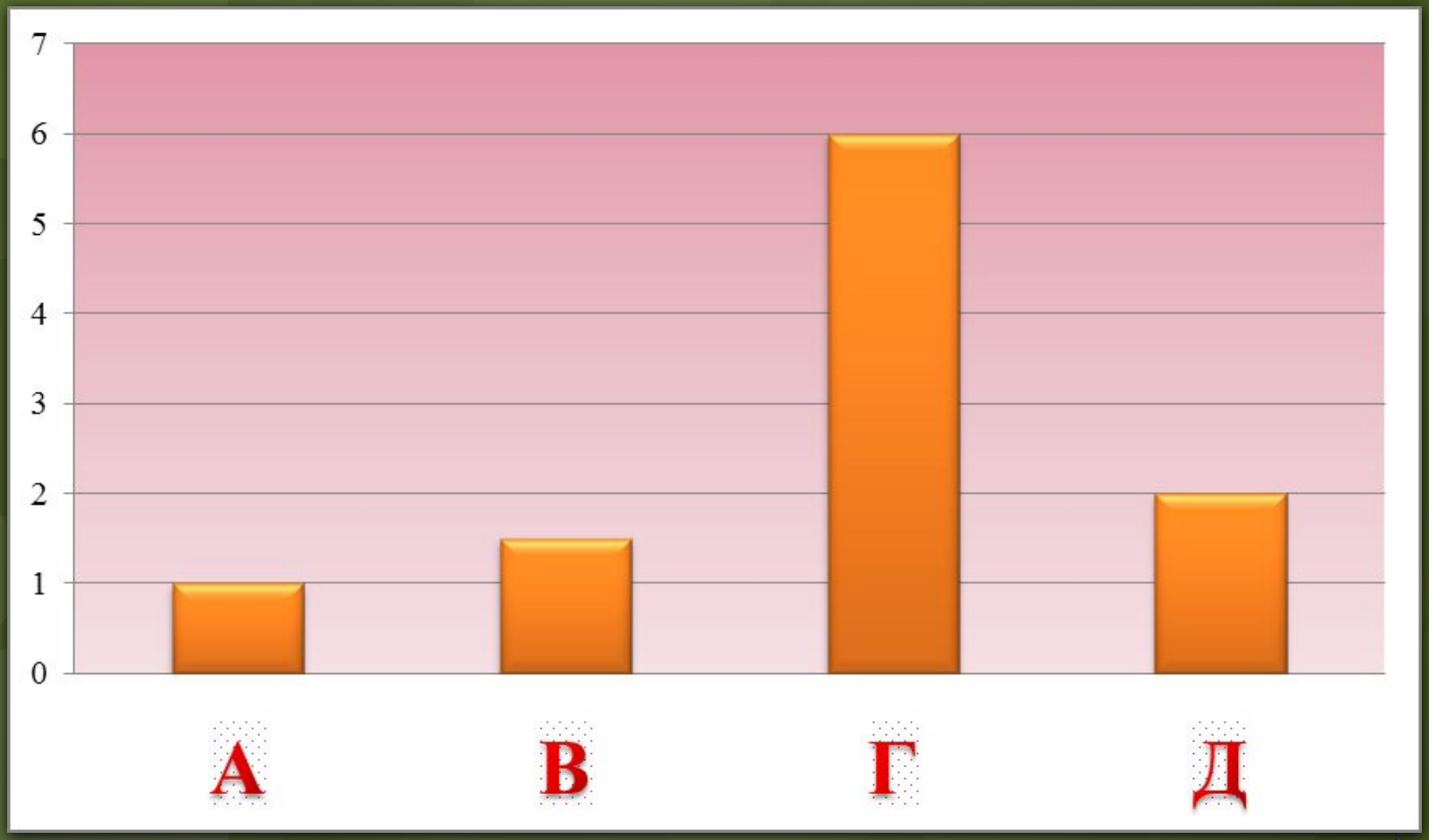

Вопрос № 6

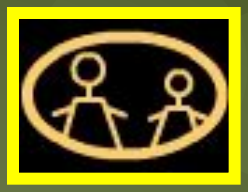
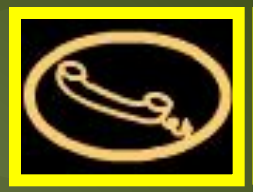
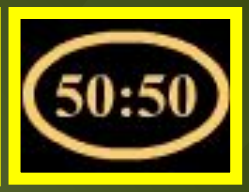

Назови древний калькулятор?

А компьютер

Г камешки

В палочки

Д счеты

ВЕРНО!!!
ТАК ДЕРЖАТЬ!

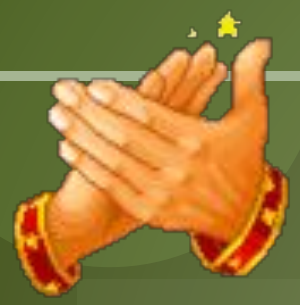

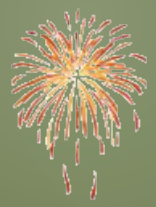

НЕВЕРНО!
ПОДУМАЙ ЕЩЁ РАЗ

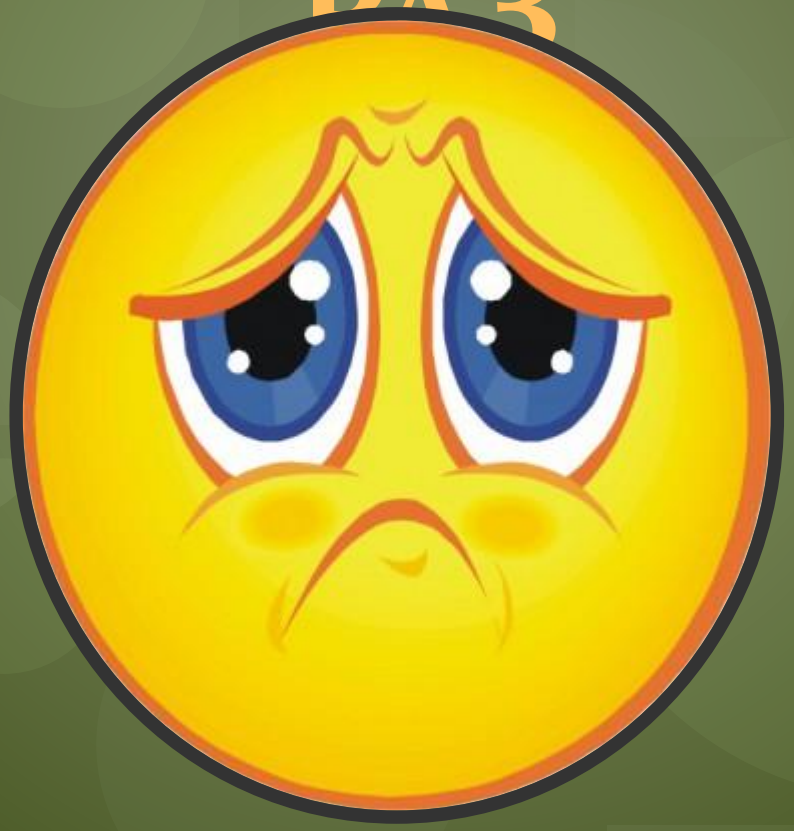

Ответ друга

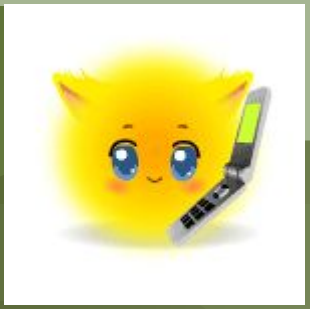

Г камешки

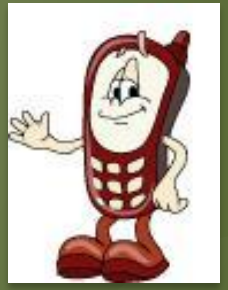

Вопрос № 6

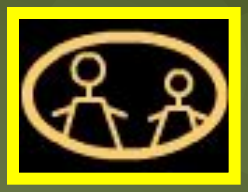
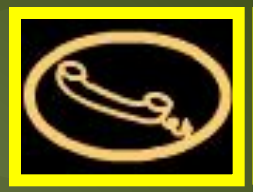
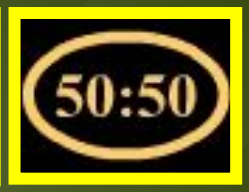

Назови древний калькулятор?

г камешки

д счеты

Помощь класса

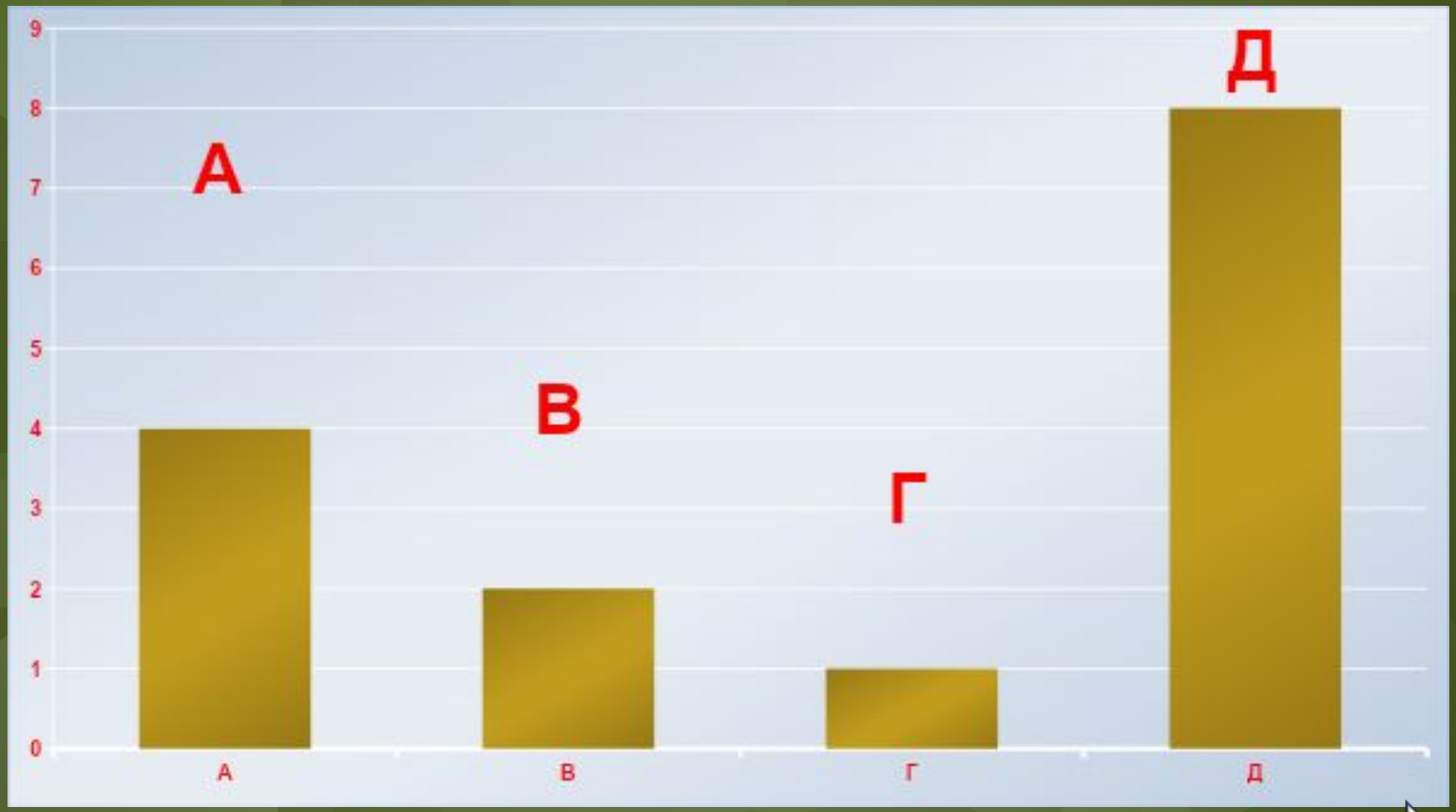

ПОЗДРАВЛЯЮ !!!

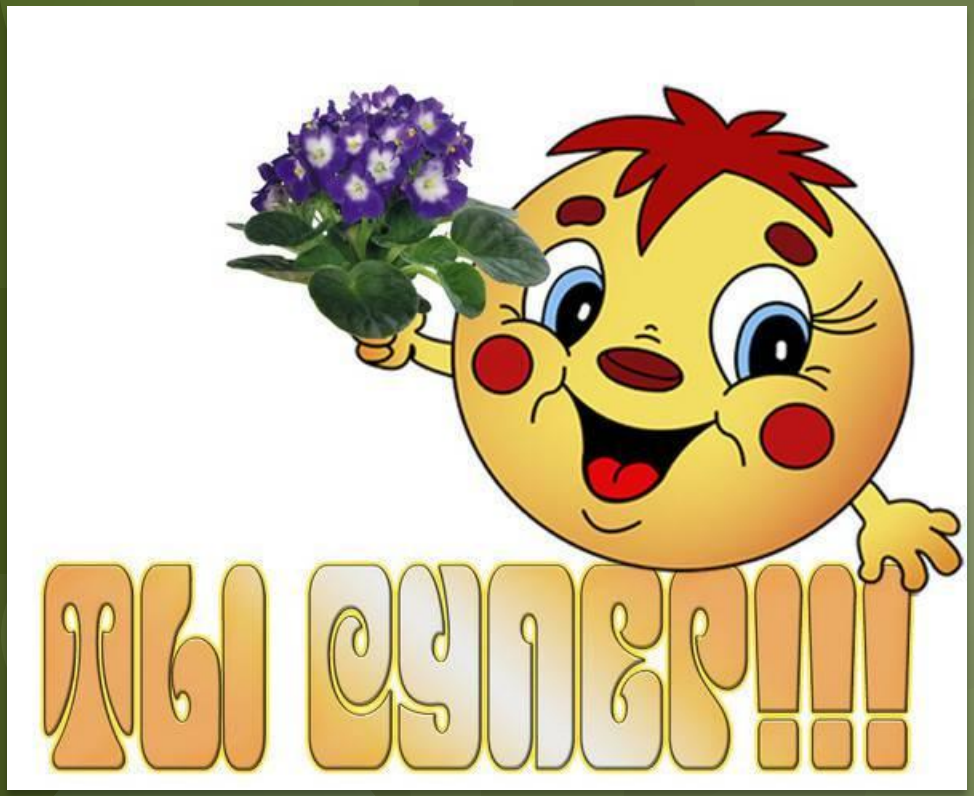

ВЫ получили **«несгораемую»** оценку «ЧЕТВЁРКУ»!!!

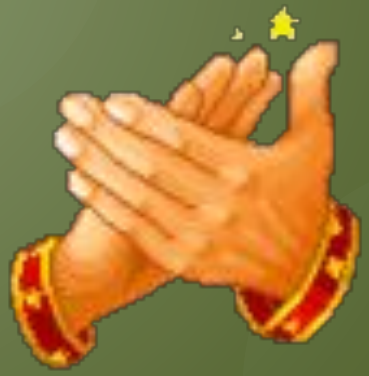

3 тур

Ответив верно на **8** вопросов вы получаете «несгораемую» оценку **«пятёрку»**

Вопрос № 1

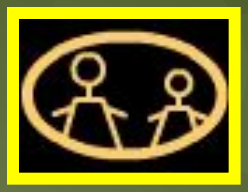
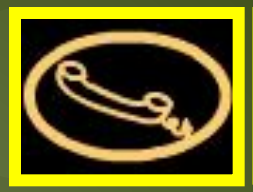
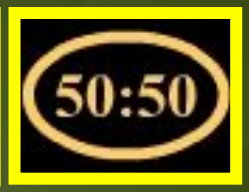

У Тани было 5 орехов. Один она отдала брату,
и у них стало поровну. Сколько орехов у брата было в начале?

А ТРИ

Г ПЯТЬ

В ЧЕТЫРЕ

Д ДВА

ВЕРНО!!!
ТАК ДЕРЖАТЬ!

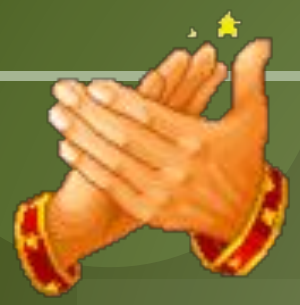

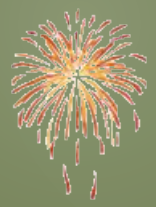

НЕВЕРНО!
ПОДУМАЙ ЕЩЁ РАЗ

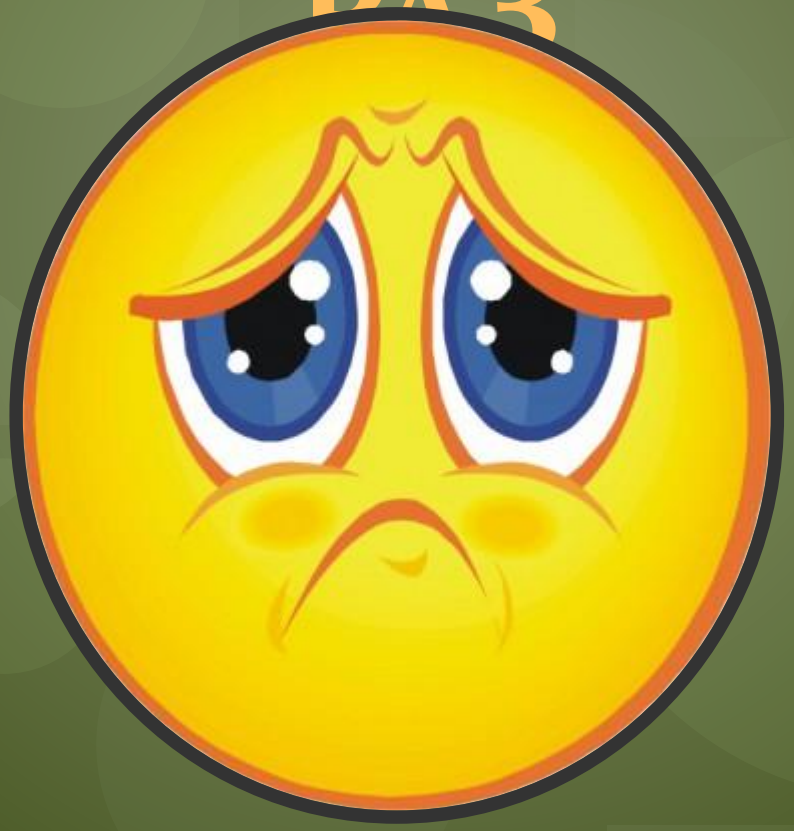

Ответ друга

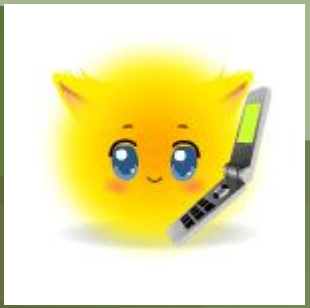

А ТРИ

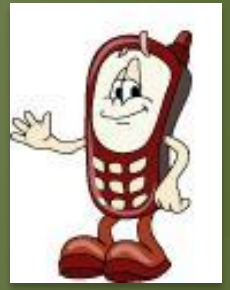

Вопрос № 1

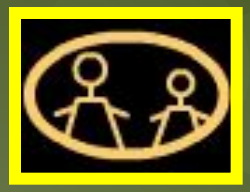
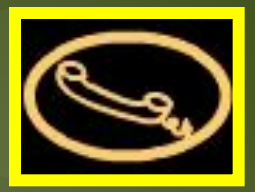
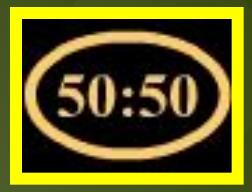

У Тани было 5 орехов. Один она отдала брату,
и у них стало поровну. Сколько орехов у брата было в начале?

А ТРИ

В ЧЕТЫРЕ

Помощь класса

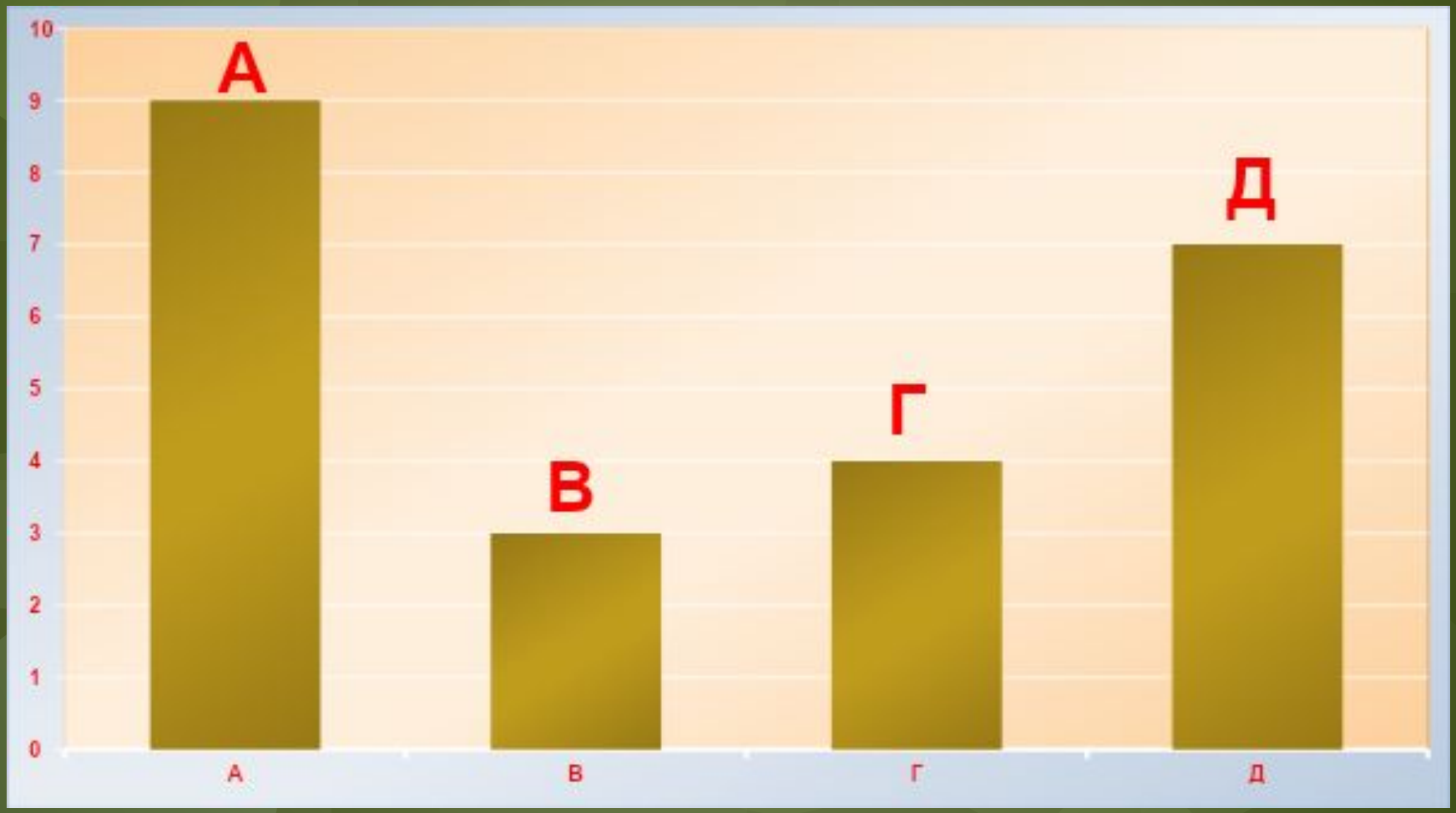

Вопрос № 2

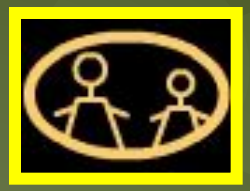
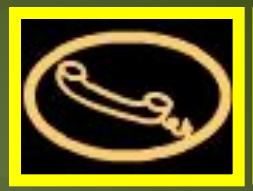
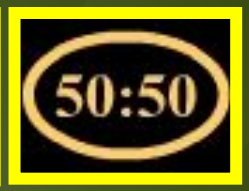

Вес ящика с гвоздями 12 кг, а гвоздей – 10 кг. Сколько весит пустой ящик?

А 10

Г 1

В 2

Д 4

ВЕРНО!!!
ТАК ДЕРЖАТЬ!

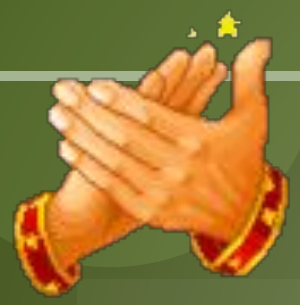

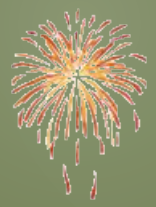

НЕВЕРНО!
ПОДУМАЙ ЕЩЁ РАЗ

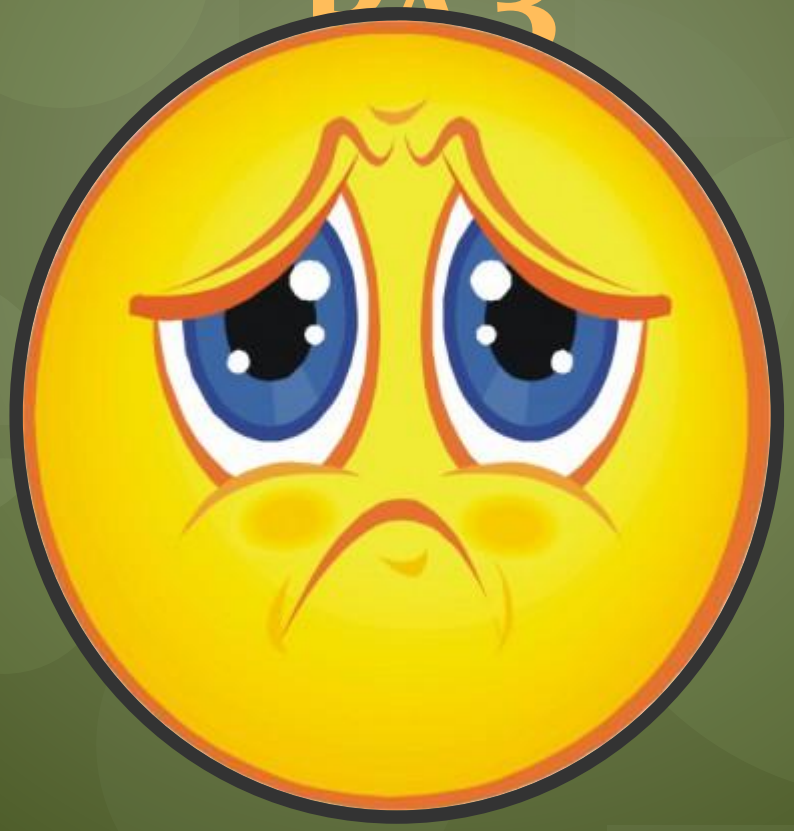

Ответ друга

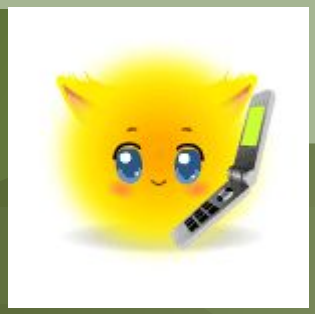

В 2

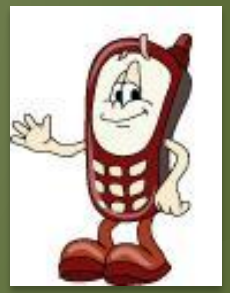

Вопрос № 2

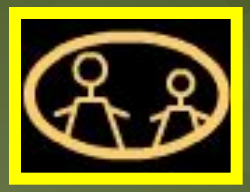
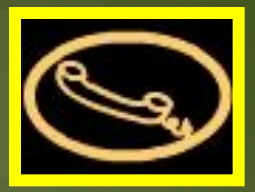
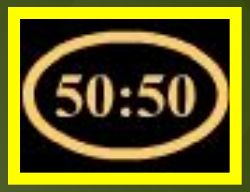

Вес ящика с гвоздями 12 кг, а вес гвоздей 10 кг.
Сколько весит пустой ящик?

Г 1

В 2

Помощь класса

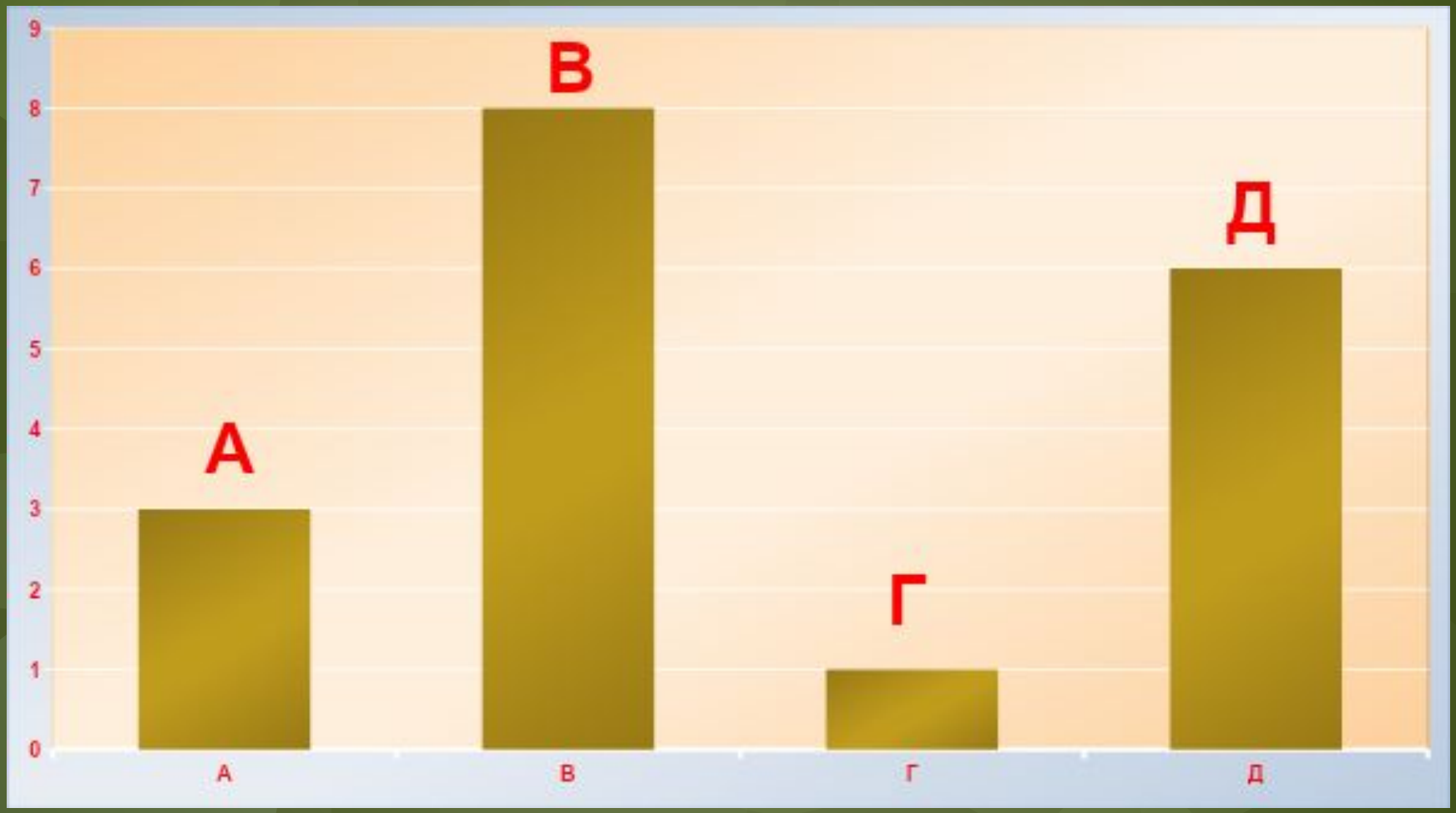

Вопрос № 3

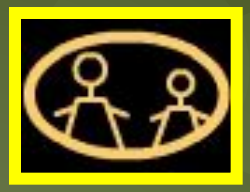
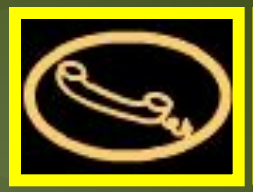
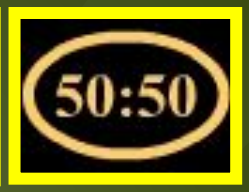

Журнал выходит в продажу ежедневно. Сколько номеров журнала выйдет за одну неделю?

А 12

Г 7

В 6

Д 10

ВЕРНО!!!
ТАК ДЕРЖАТЬ!

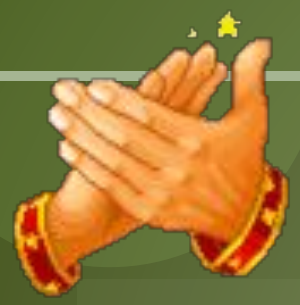

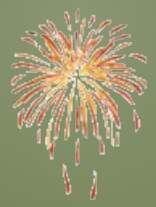

НЕВЕРНО!
ПОДУМАЙ ЕЩЁ РАЗ

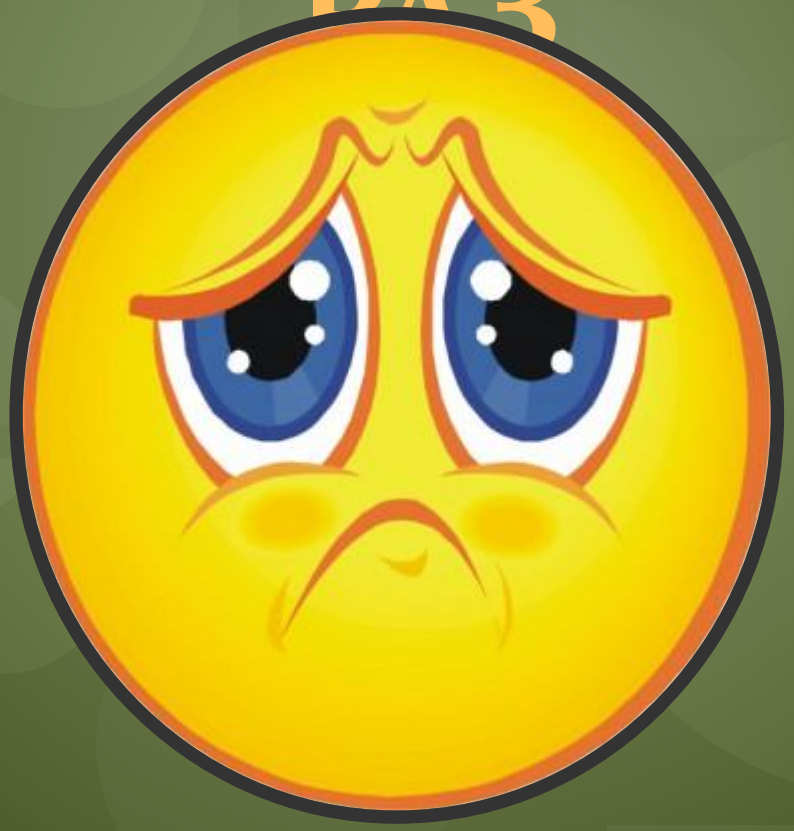

Ответ друга

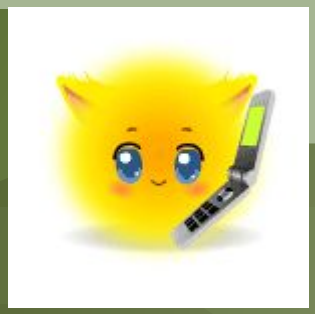

Г З

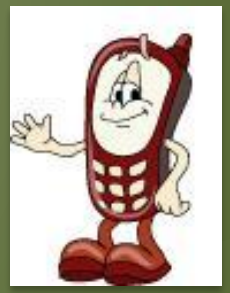

Вопрос № 3

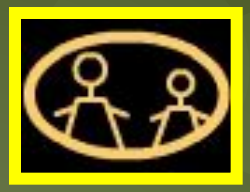
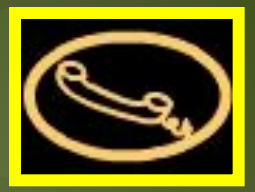
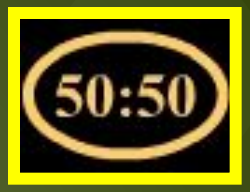

Журнал выходит в продажу ежедневно. Сколько номеров журнала выйдет за одну неделю?

Г 7

Д 10

Помощь класса

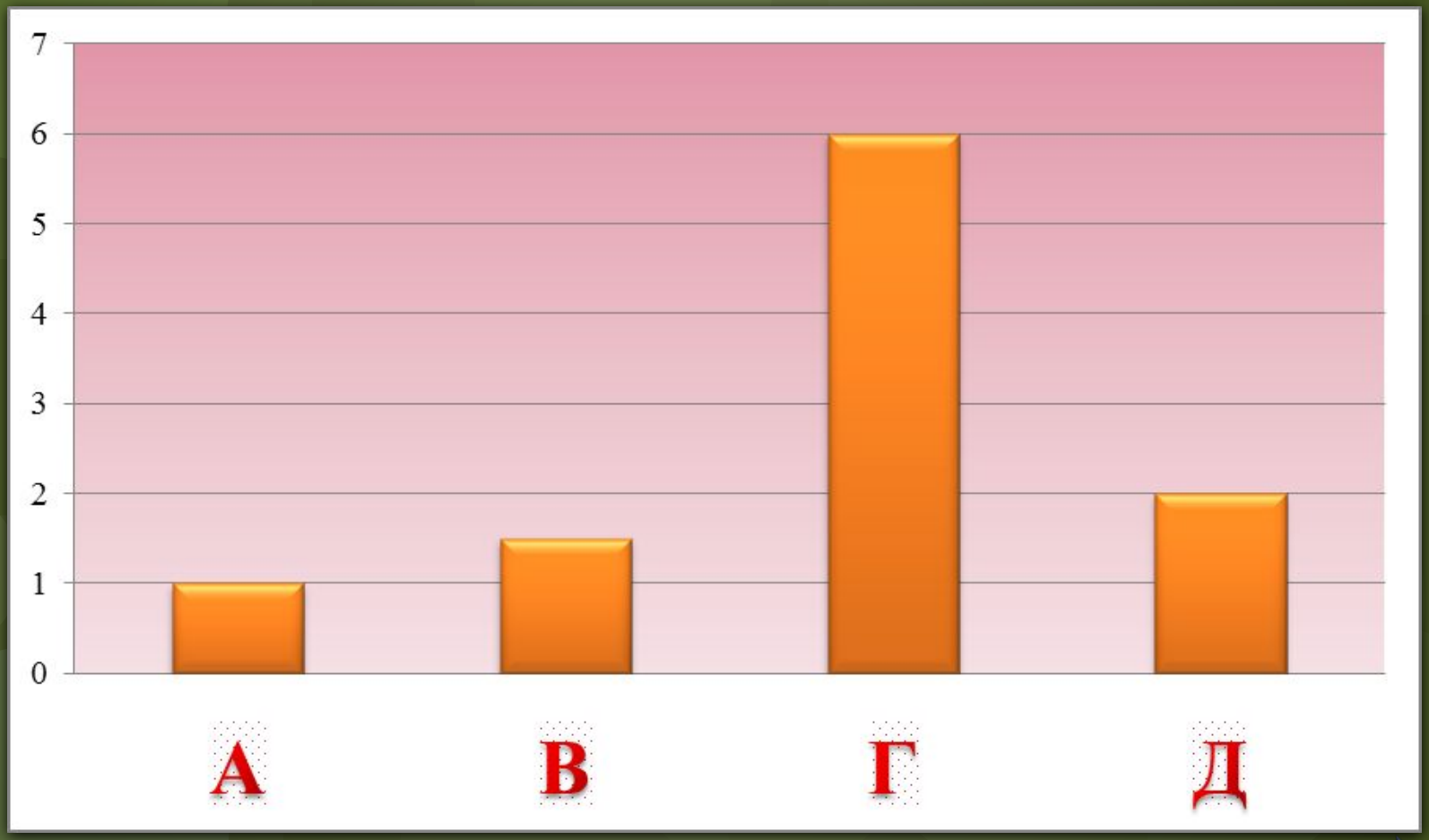

Вопрос № 4

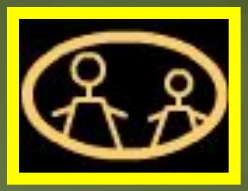
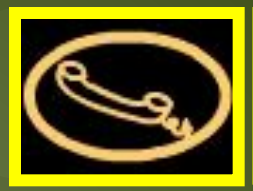
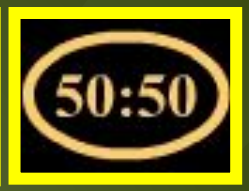

У этого цветка четыре лепестка.
А сколько лепестков у трех таких цветков?

А 4

Г 12

В 8

Д 6

ВЕРНО!!!
ТАК ДЕРЖАТЬ!

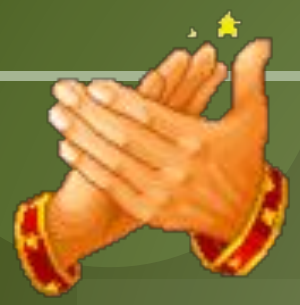

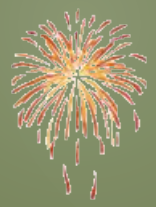

НЕВЕРНО!
ПОДУМАЙ ЕЩЁ РАЗ

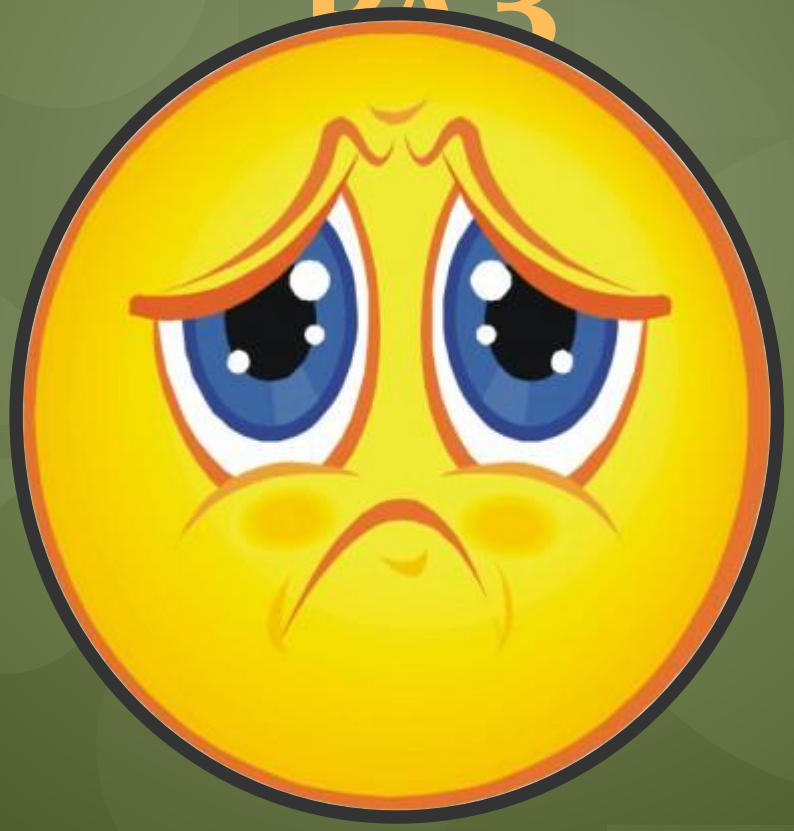

Ответ друга

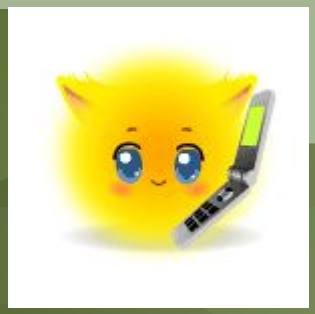

Г 12

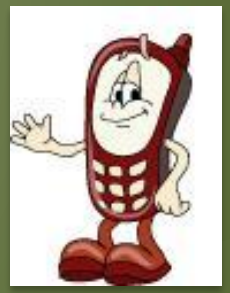

Вопрос № 4

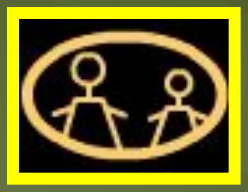
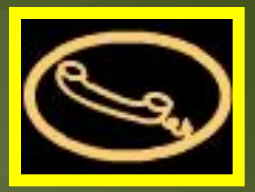
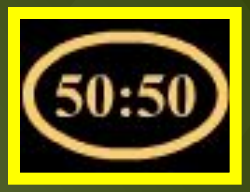

У этого цветка четыре лепестка.
А сколько лепестков у трех таких цветков?

Г 12

Д 6

Помощь класса

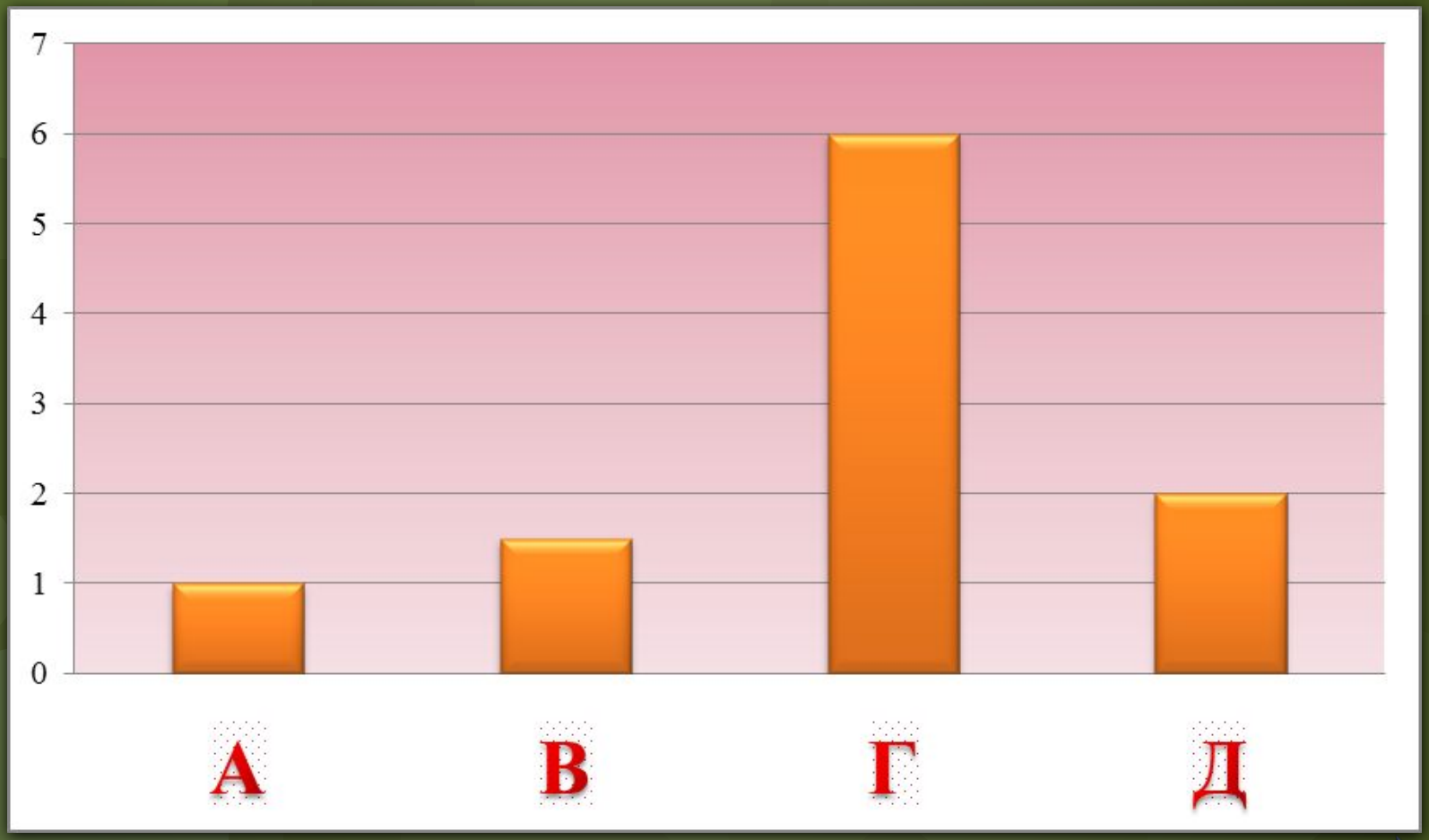

Вопрос № 5

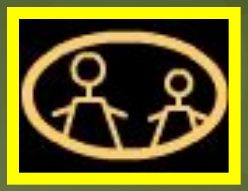
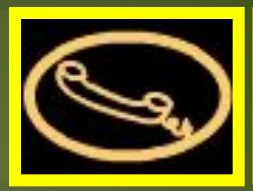
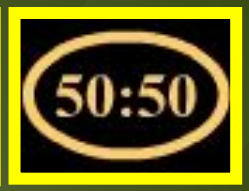

Петух стоя на одной ноге весит 3 кг. Сколько он весит стоя на двух ногах?

А 3

Г 4

В 6

Д 2

ВЕРНО!!!
ТАК ДЕРЖАТЬ!

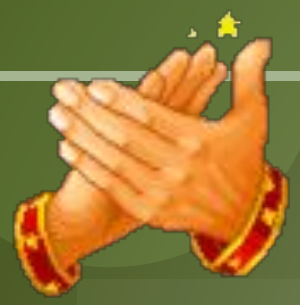

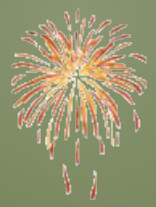

НЕВЕРНО!
ПОДУМАЙ ЕЩЁ РАЗ

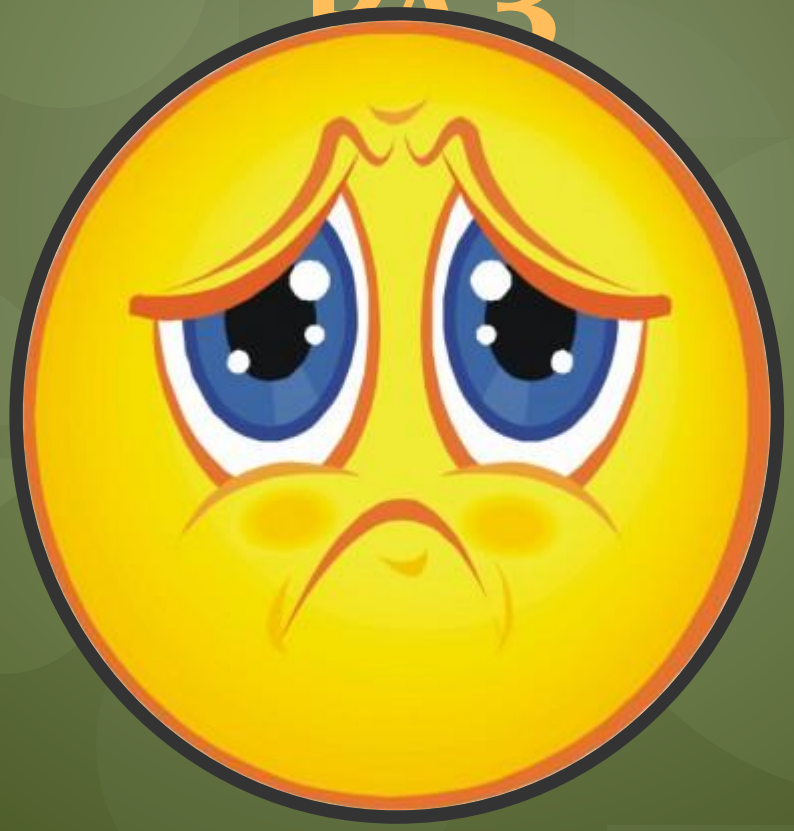

Ответ друга

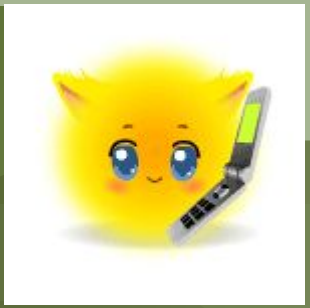

В 6

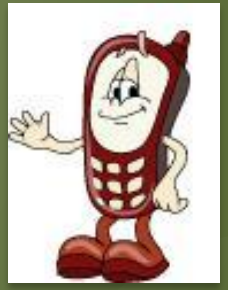

Вопрос № 5

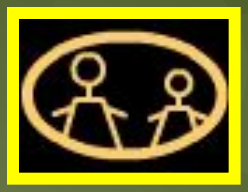
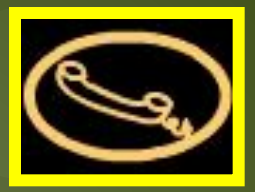
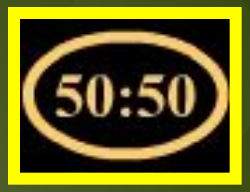

Петух стоя на одной ноге весит 3 кг. Сколько он весит стоя на двух ногах?

A 3

B 6

Помощь класса

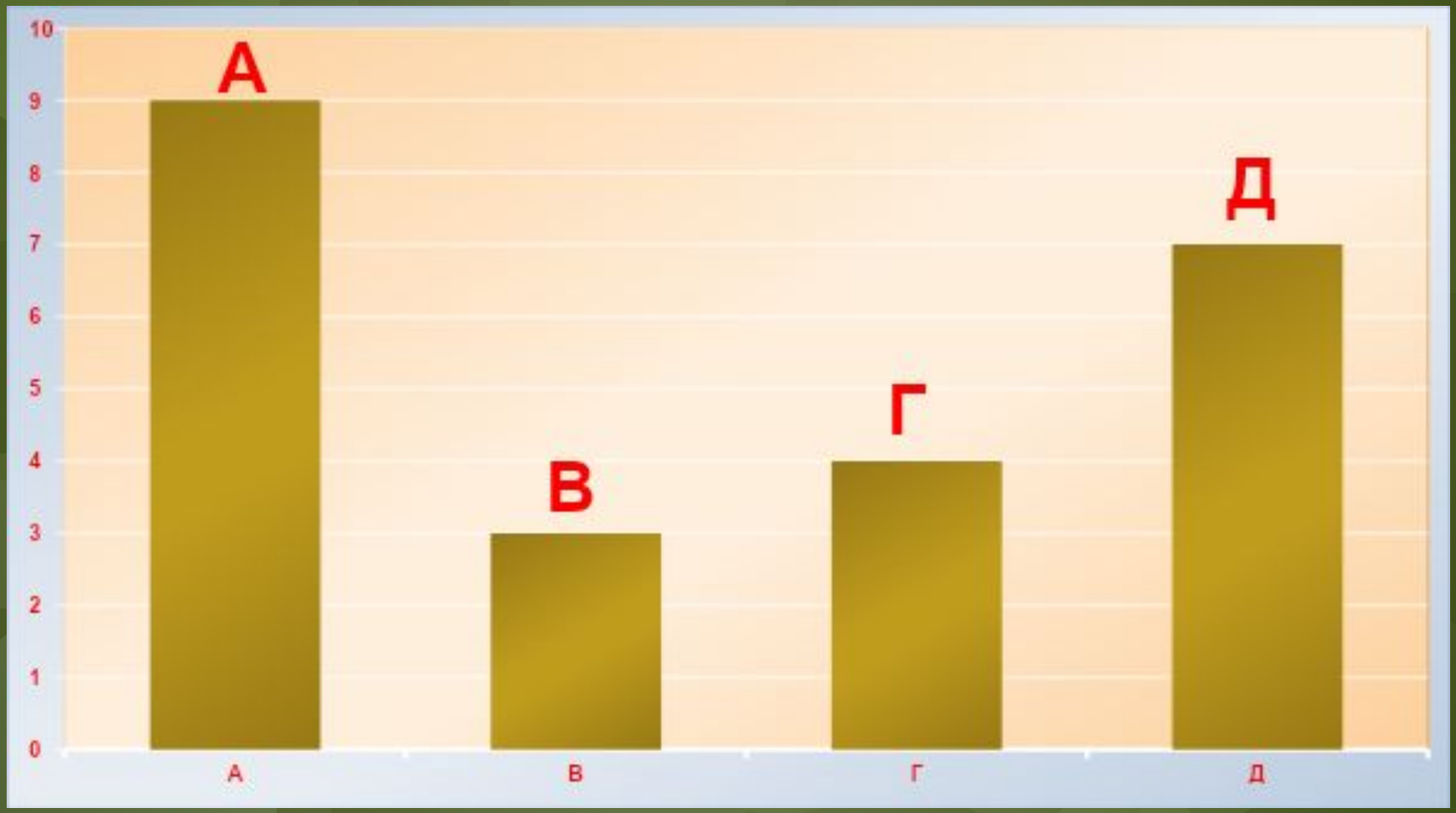

Вопрос № 6

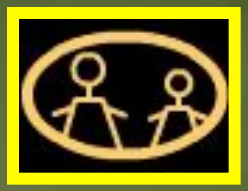
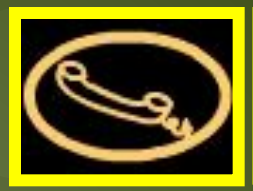
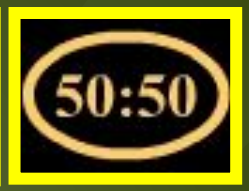

Какой месяц «лишний»?

А апрель

Г февраль

В март

Д май

ВЕРНО!!!
ТАК ДЕРЖАТЬ!

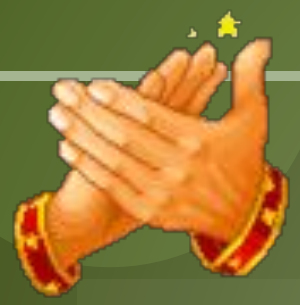

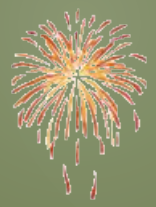

НЕВЕРНО!
ПОДУМАЙ ЕЩЁ РАЗ

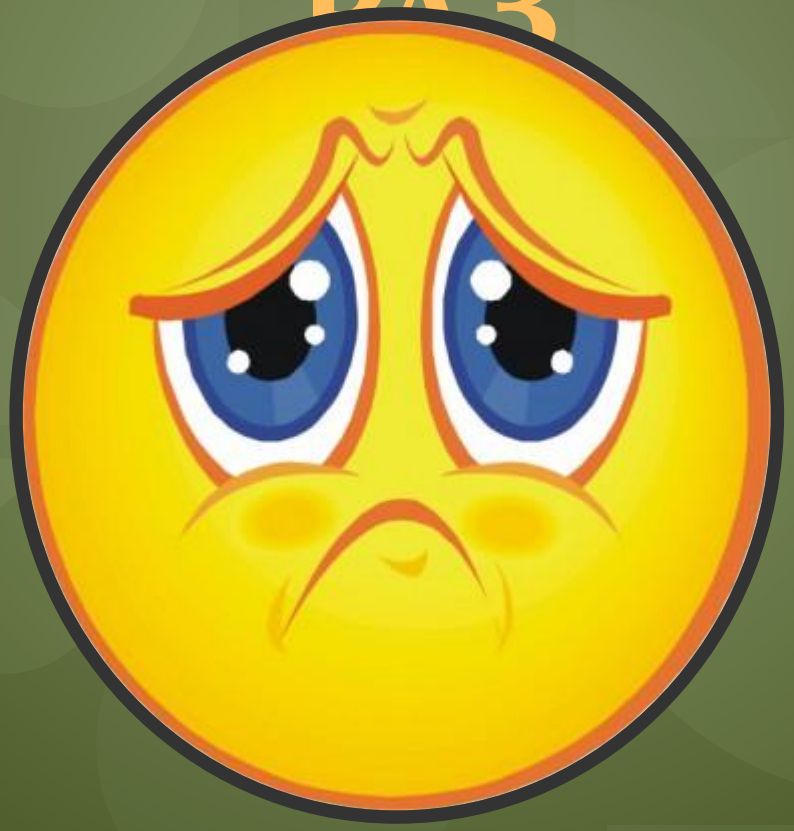

Ответ друга

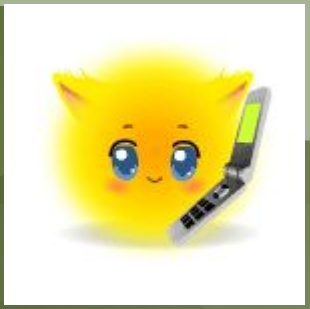

Г февраль

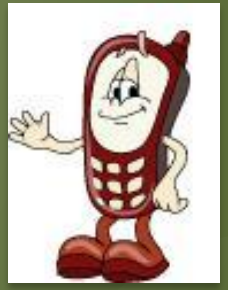

Вопрос № 6

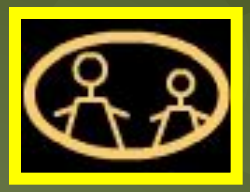
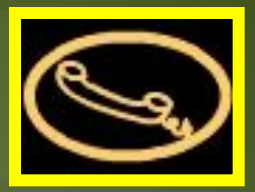
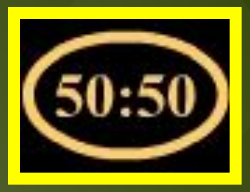

Какой месяц «лишний»?

А апрель

Г февраль

Помощь класса

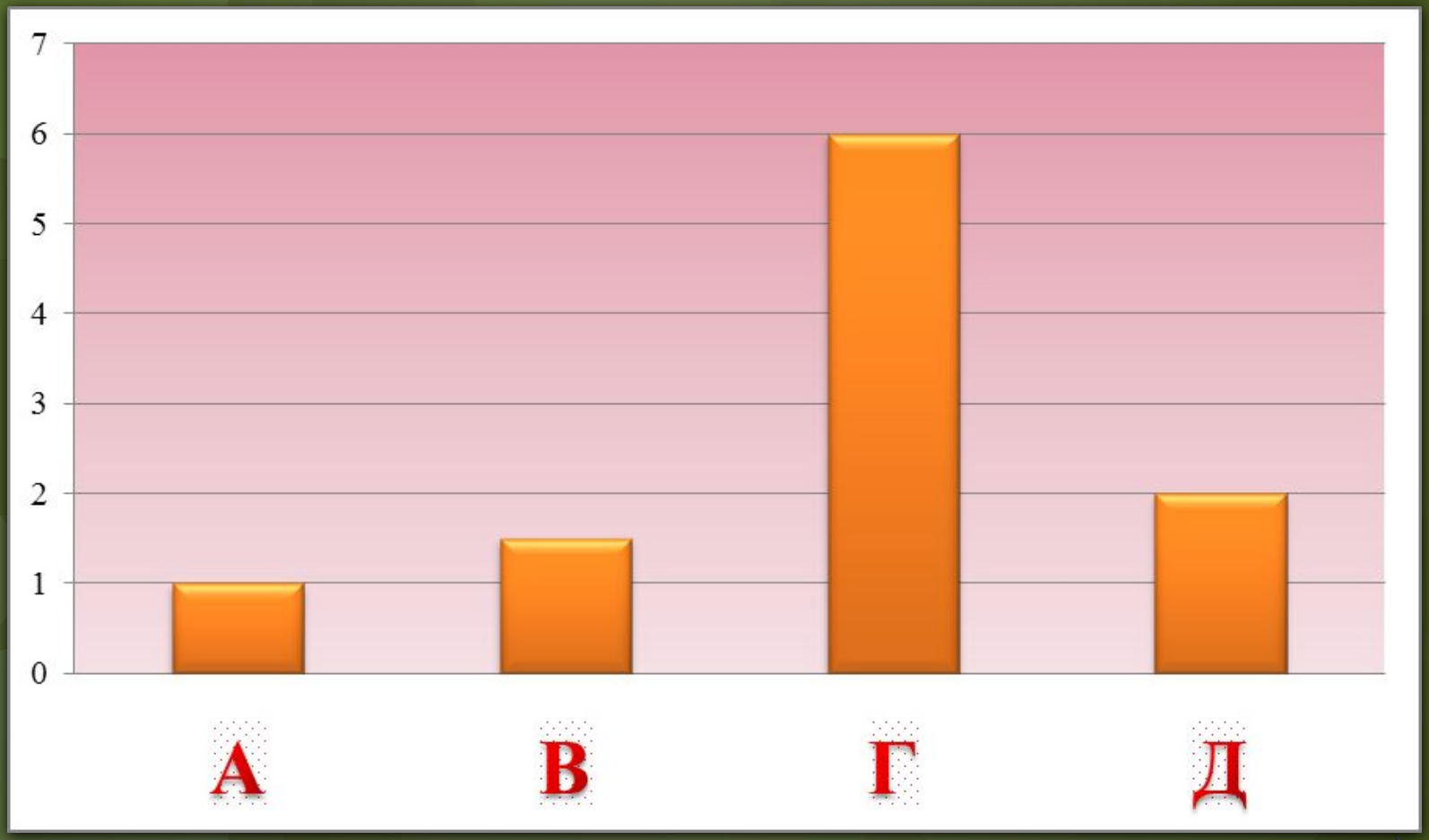

Вопрос № 7

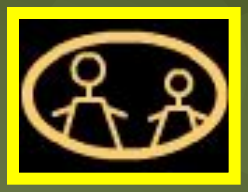
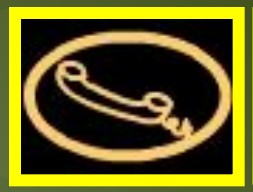
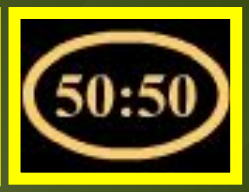

Шла бабушка в город, а навстречу ей три дедушки,
у каждого по два мешка.
Сколько всего человек шло в город?

А 4

Г 2

В 3

Д 1

ВЕРНО!!!
ТАК ДЕРЖАТЬ!

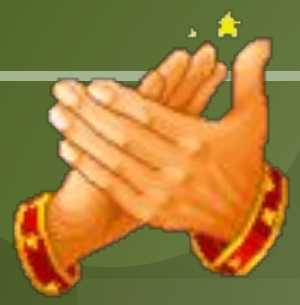

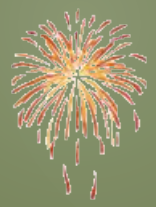

НЕВЕРНО!
ПОДУМАЙ ЕЩЁ РАЗ

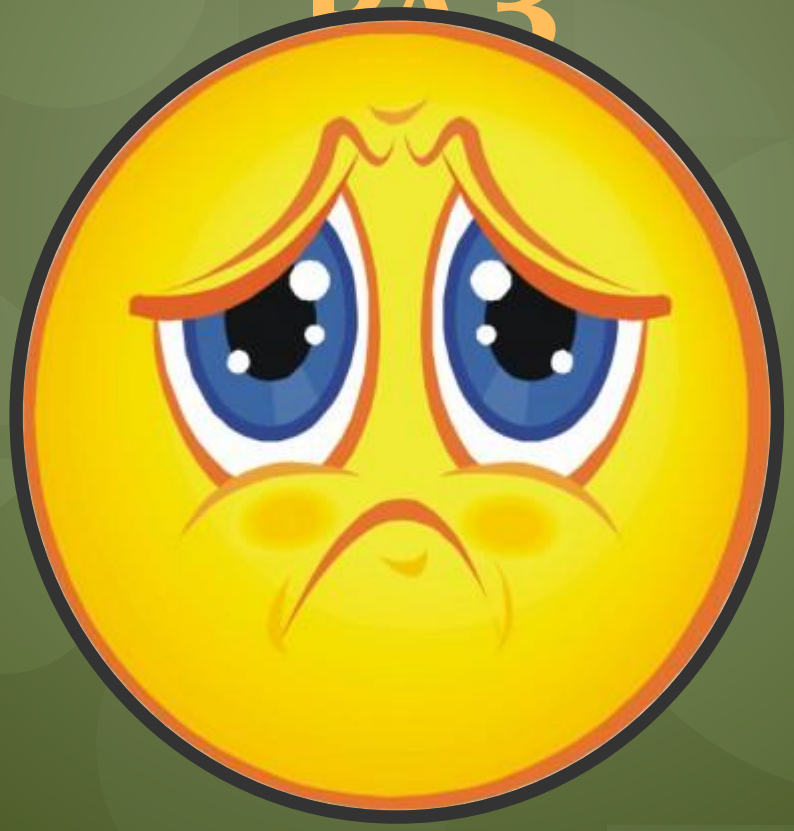

Ответ друга

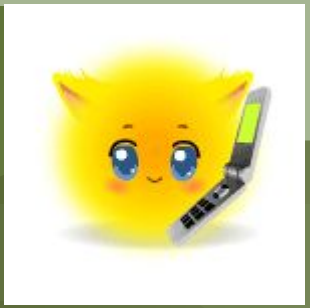

Д 1

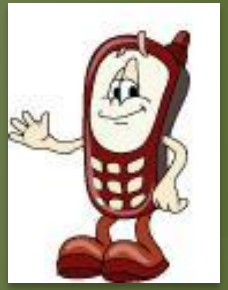

Вопрос № 7

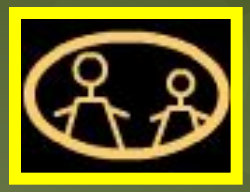
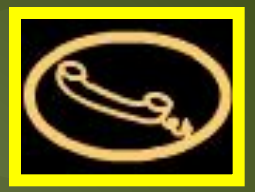
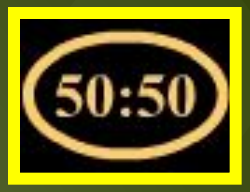

Шла бабушка в город, а навстречу ей три дедушки,
у каждого по два мешка.
Сколько всего человек шло в город?

А 4

Д 1

Помощь класса

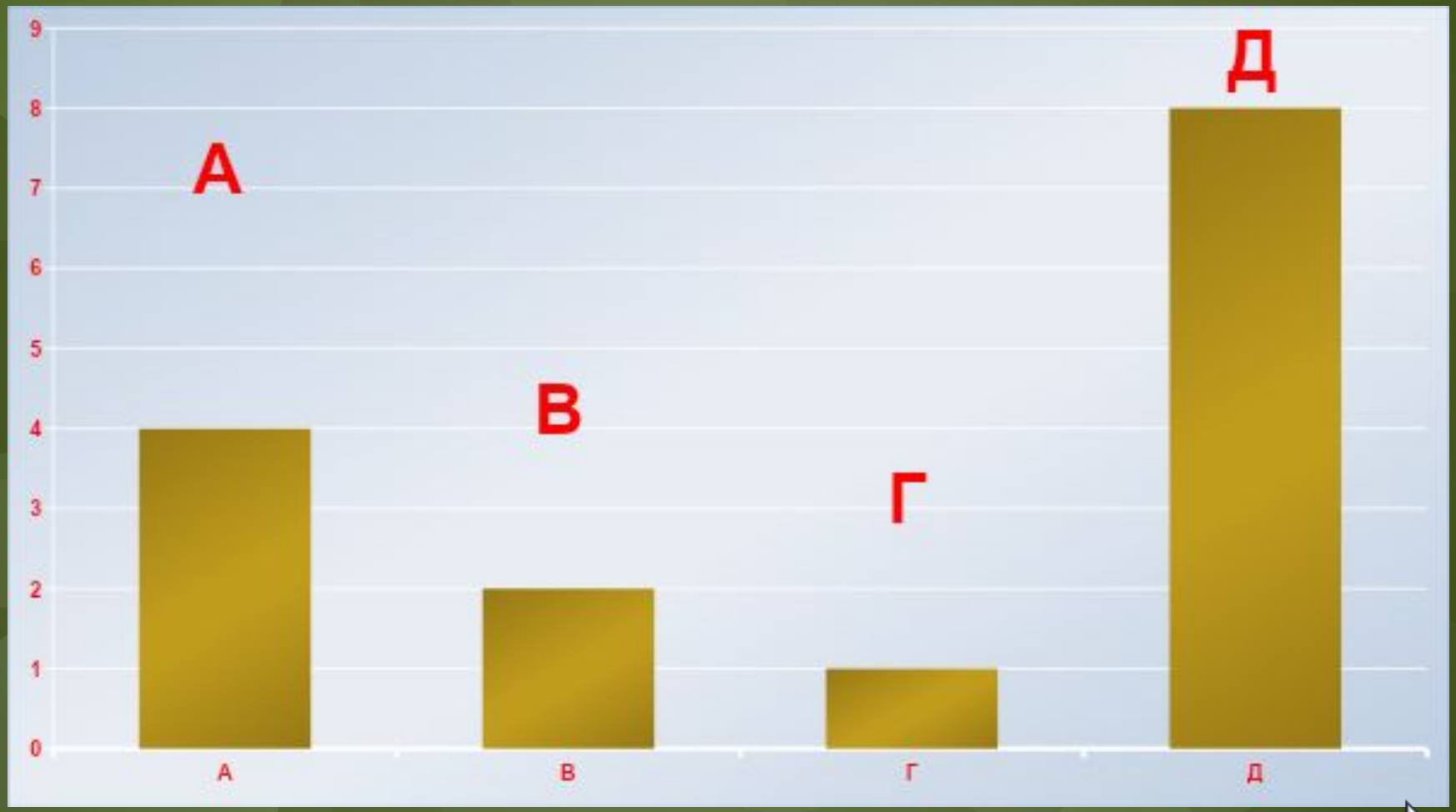

Вопрос № 8

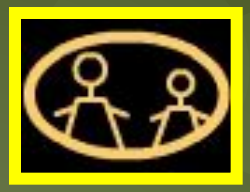
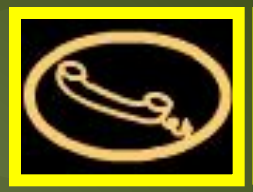
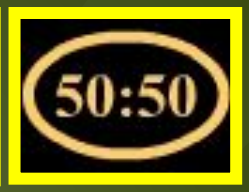

Пожарных учат надевать штаны за три секунды. Сколько штанов успеет надеть хорошо обученный пожарный за 15 секунд?

А 4

Г 2

В 5

Д много

ВЕРНО!!!
ТАК ДЕРЖАТЬ!

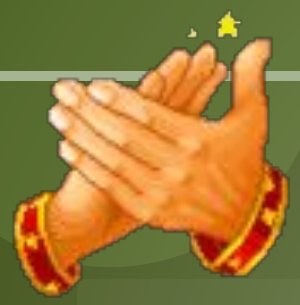

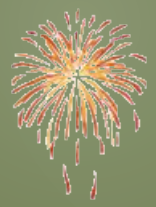

НЕВЕРНО!
ПОДУМАЙ ЕЩЁ РАЗ

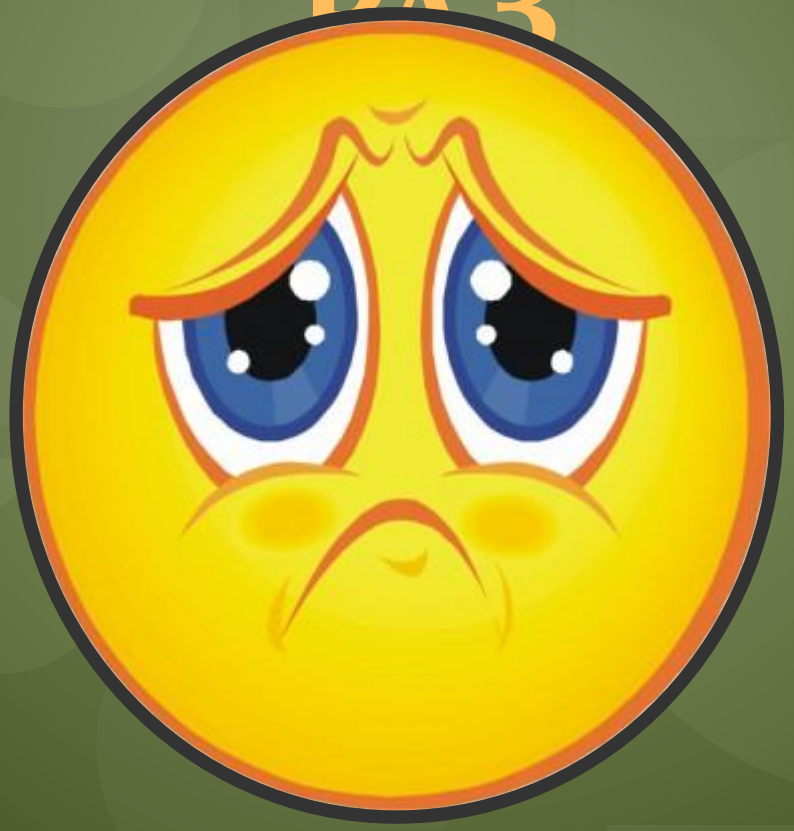

Ответ друга

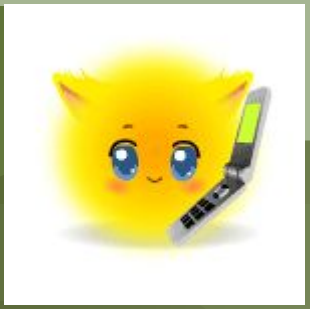

Д много

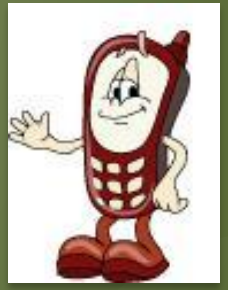

Вопрос № 8

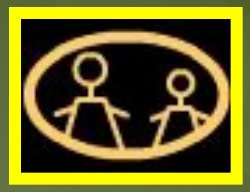
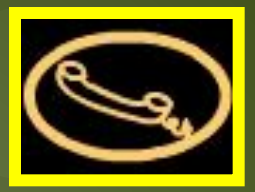
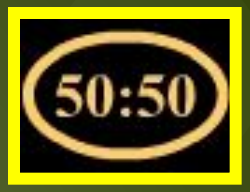

Пожарных учат надевать штаны за три секунды. Сколько штанов успеет надеть хорошо обученный пожарный за 15 секунд?

Г 2

В 5

Помощь класса

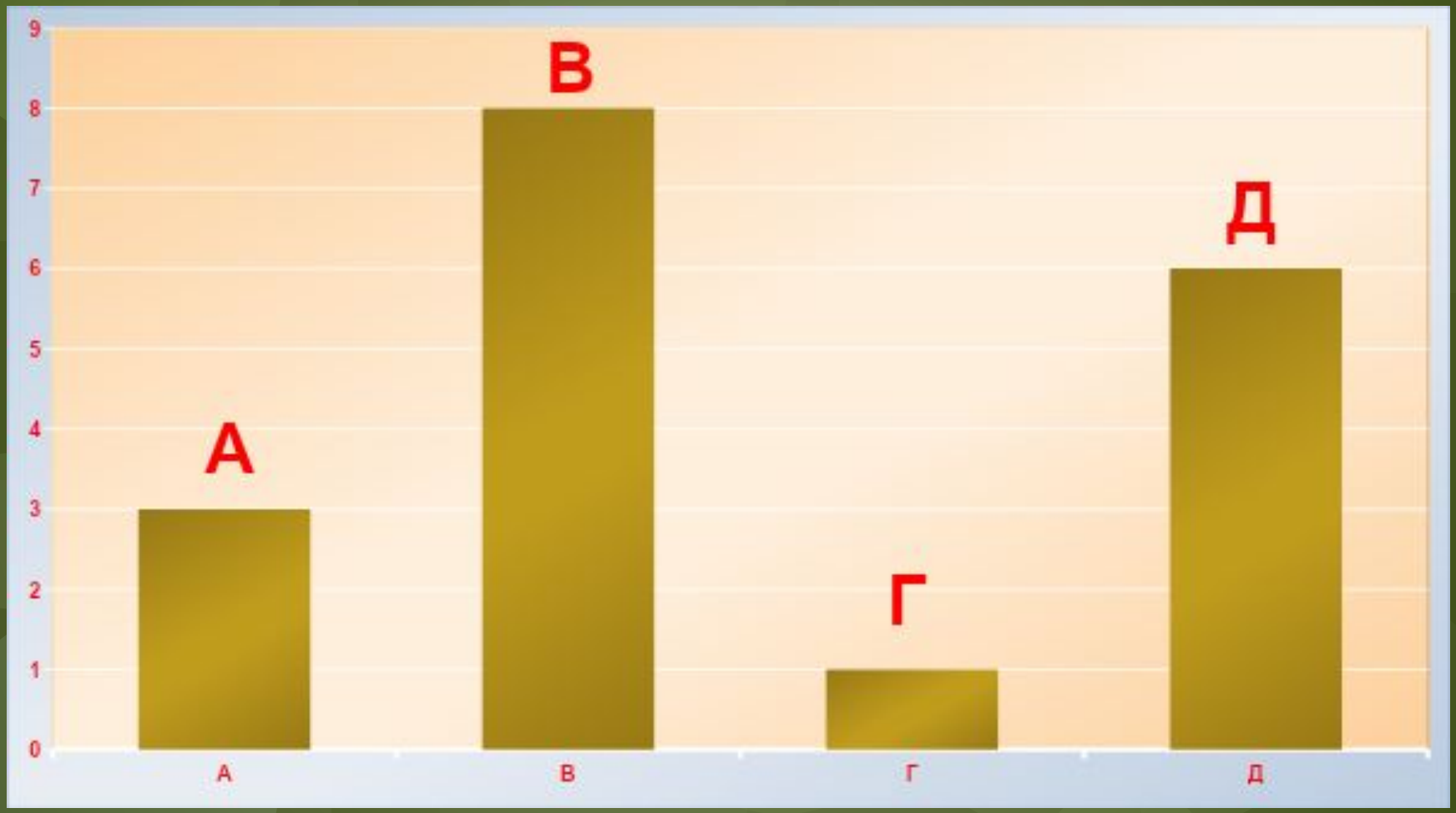

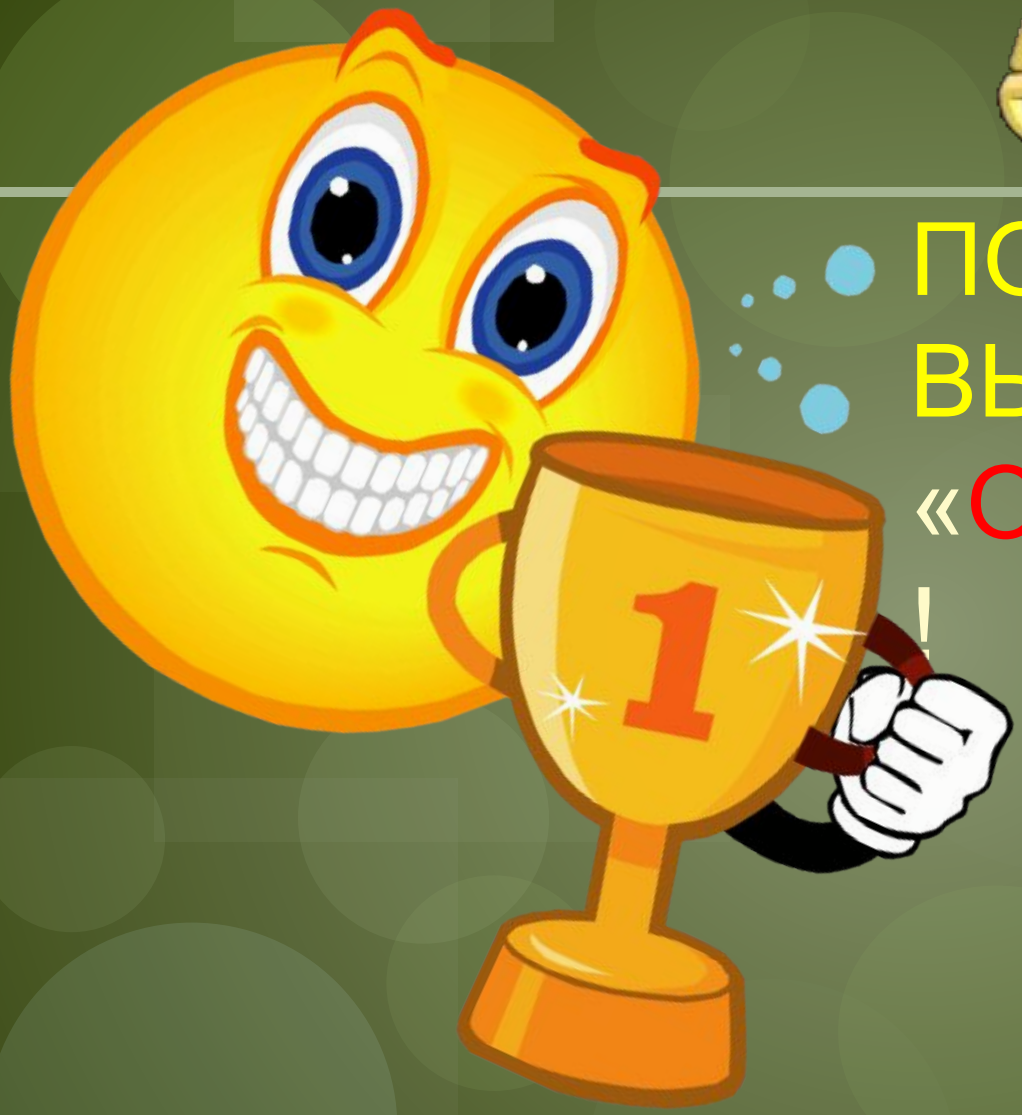

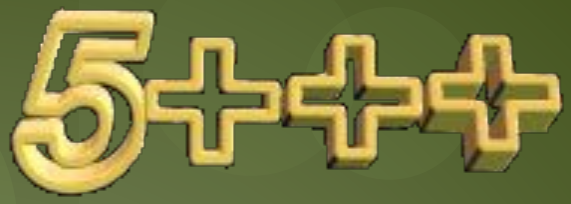

ПОЗДРАВЛЯЕМ!!!
ВЫ СТАЛИ
«ОТЛИЧНИКОМ»!!!
!

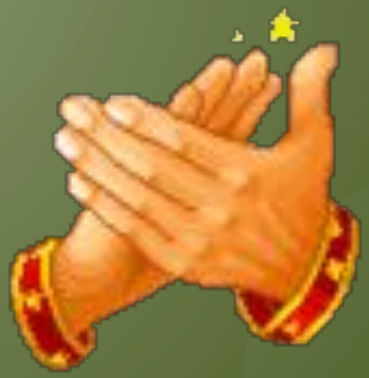