2 класс

Название и запись трехзначных чисел

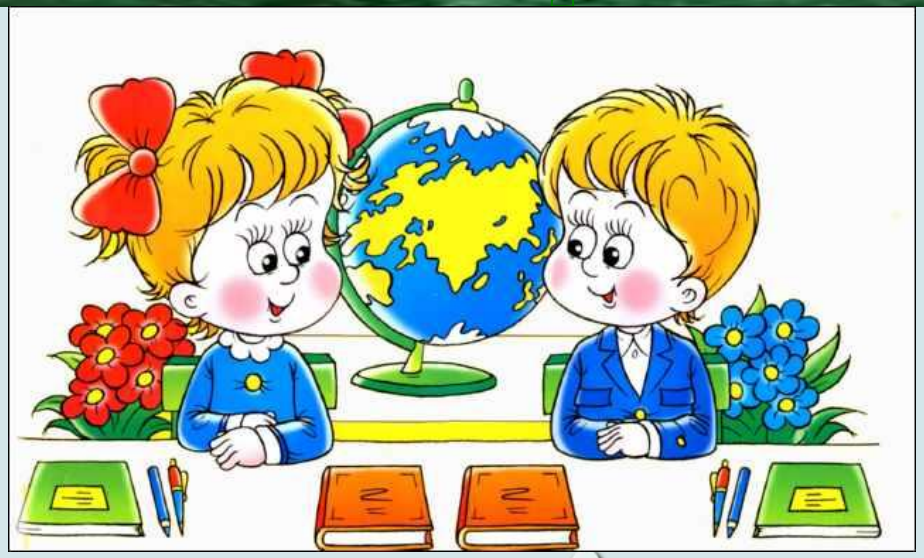

Устный счёт

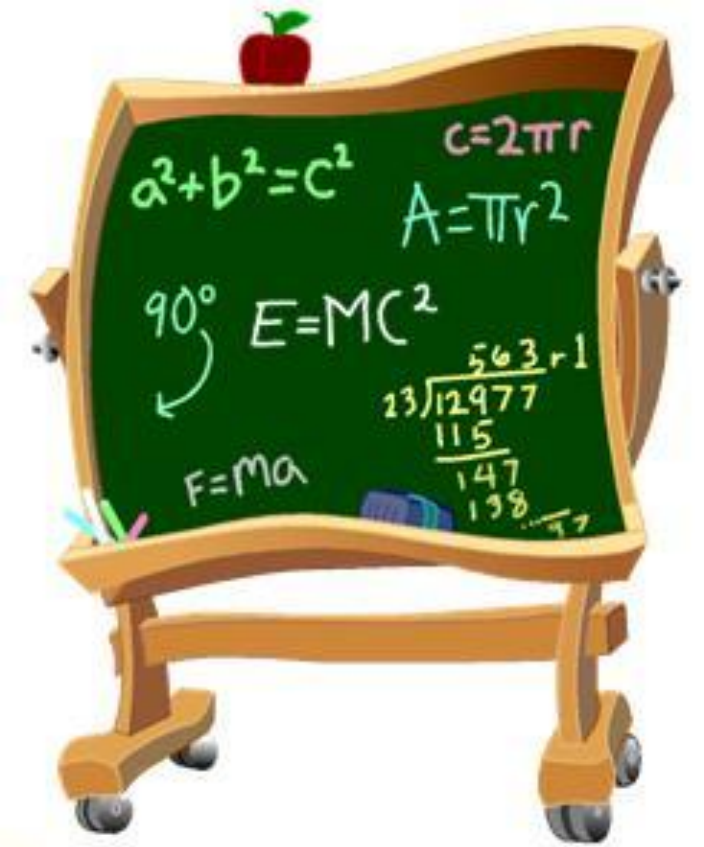

Сосчитай

от 358 до 362

от 711 до 705

Назови последущее числа

579 580

699 700

Назови предыдущее числа

420 419

900 899

Прочитай числа:

237 750 906

Сколько сотен, десятков, единиц?

Назови число, в котором

4 сотни, 5 единиц 405

7 сотен, 6 десятков 760

3 сотни, 4 десятка, 2 единицы

342

Сравни числа:

36 < 201

111 > 9

430 > 408

216 < 629

Запиши цифрами числа:

двести девяносто четыре 294

четыреста двадцать три 423

пятьсот шестьдесят 560

триста восемь 308

сто семьдесят девять 179

Вырази:

720см = 7 м 2 см

5м 4дм = 54 дм

8м 3см = 803 см

73дм = 7 м 3 дм

Составь задачи

?

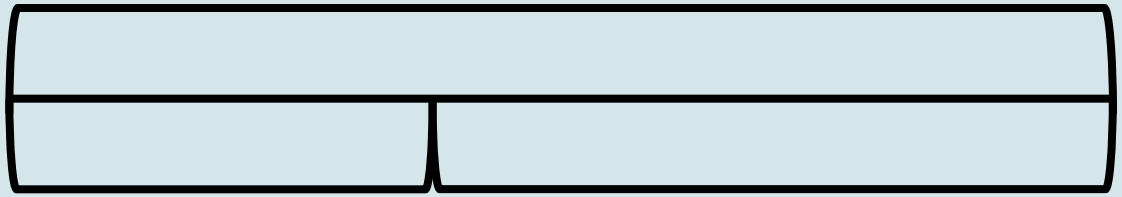

23 36

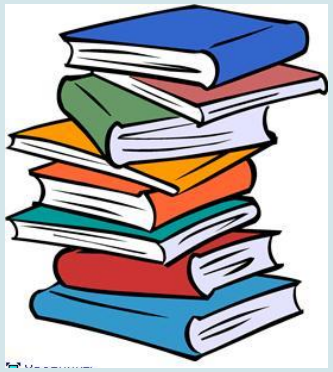

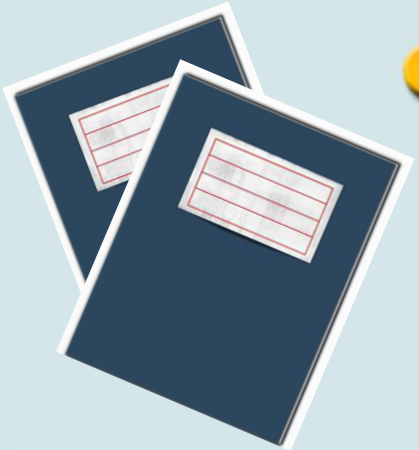

Составь задачи

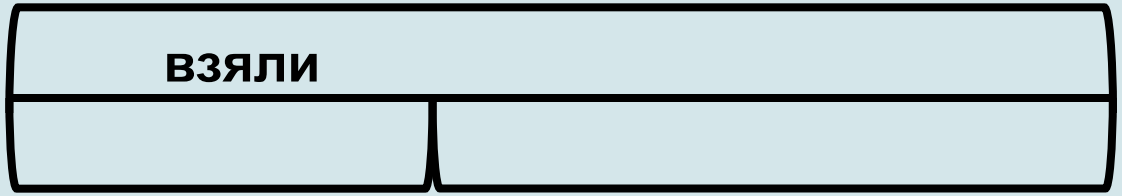

56 + 14

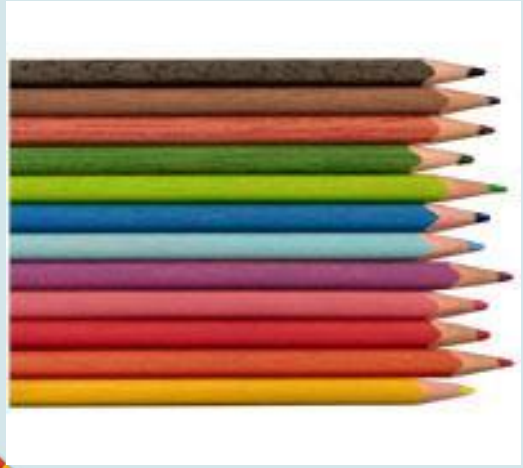

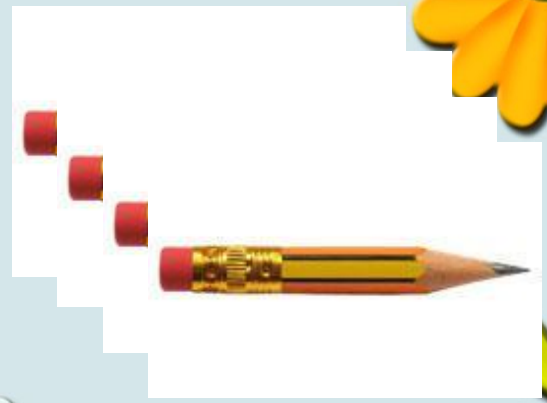

29 ?

Зарядка для глаз

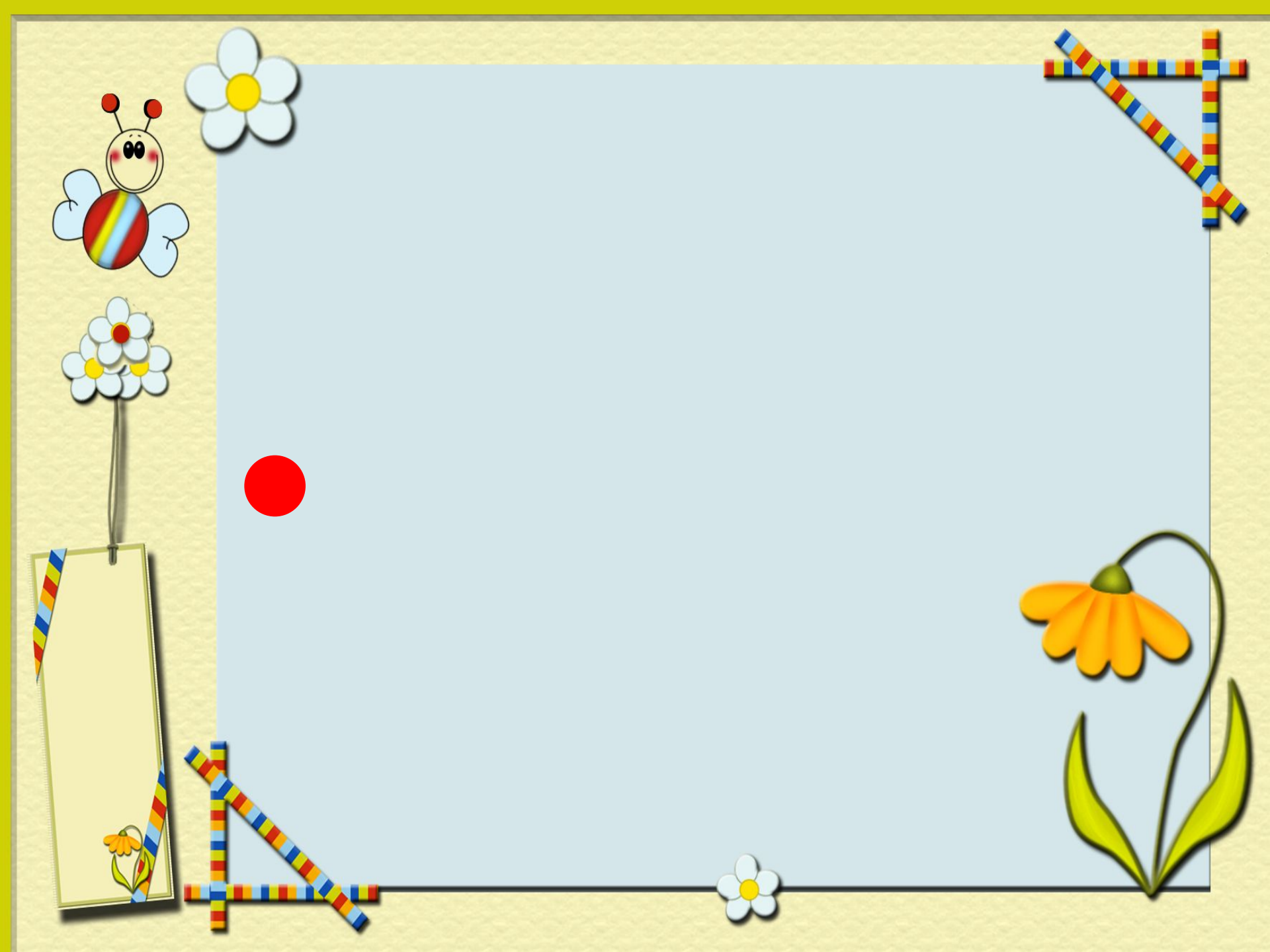

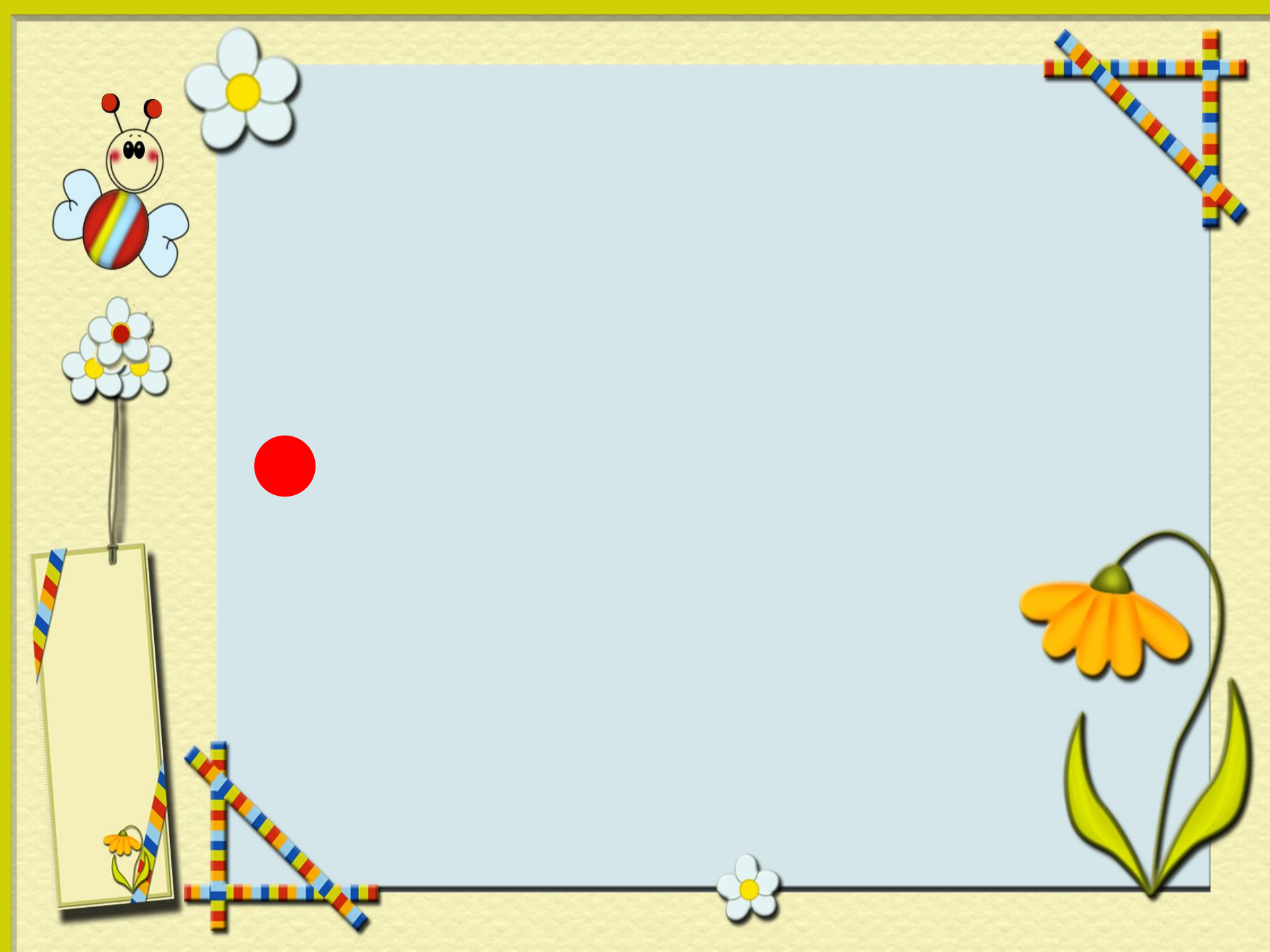

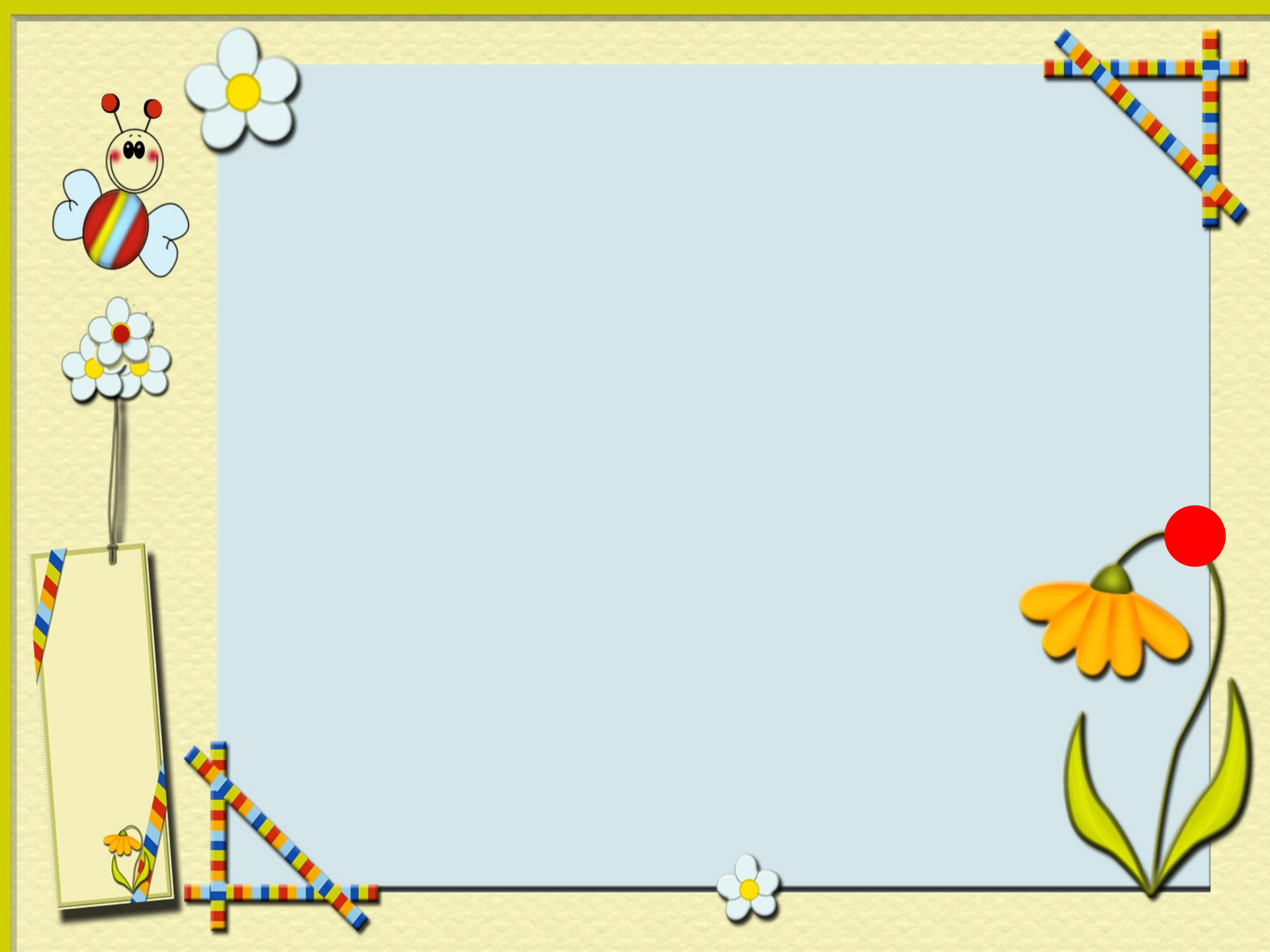

Работа в тетради

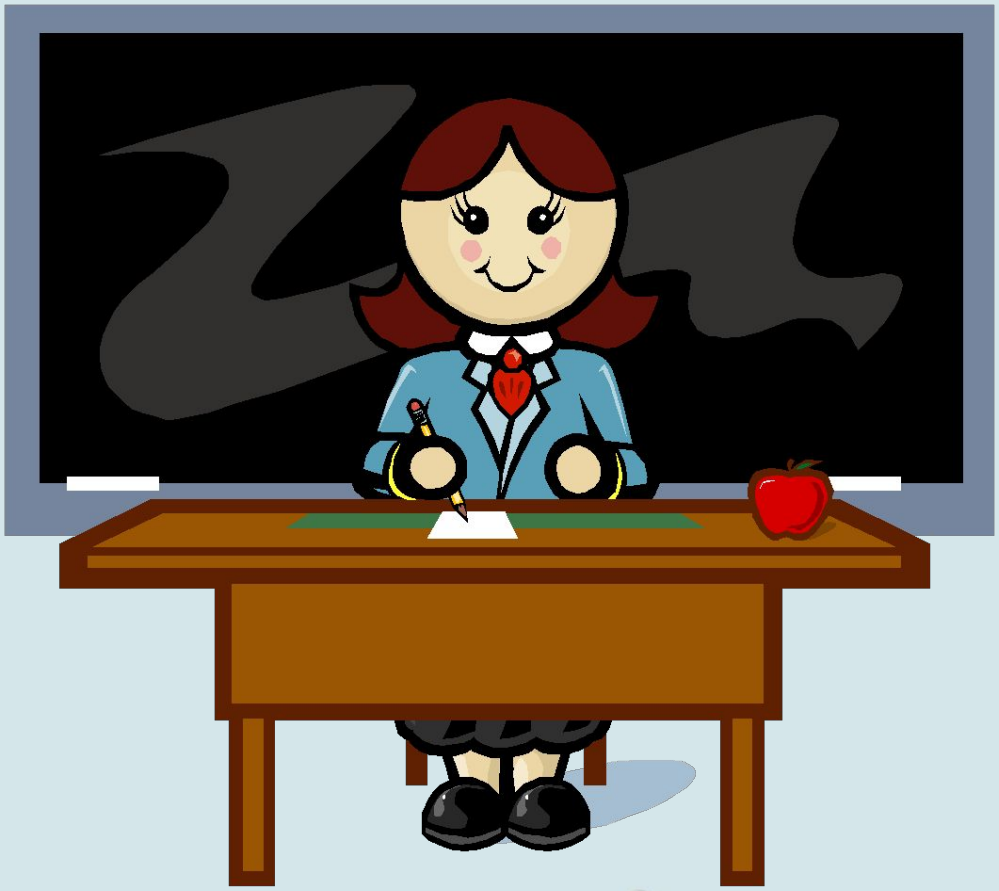

Самостоятельная работа

с. 46 №1

Сотни	Десятки	Единицы	Число
2	9	4	294
4	2	3	423
5	6	0	560
3	0	8	308
1	7	9	179

с 46 №2

568= 5с 6д 8е = 5с 68е = 56д 8е

452= 4с 5д 2е = 4с 52е = 45д 2е

904= 9с 0д 4е = 9с 4е = 90д 4е

780= 7с 8д 0е = 7с 80е = 78д 0е

с. 47,№6

529	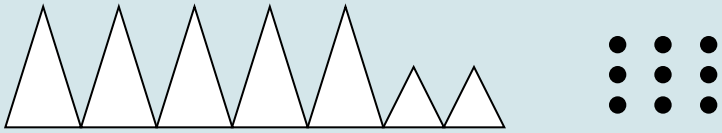
407	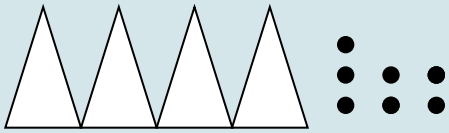
280	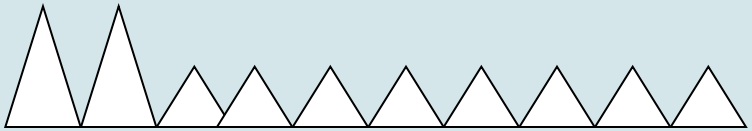
306	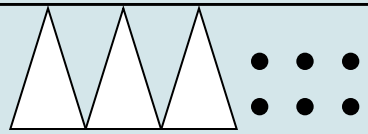

с. 47,№8

Наташа <u>отправила</u> к Новому году 16 поздравительных открыток, а к празднику 8 марта – 9 открыток. Сама она <u>получила</u> к Новому году 12 открыток, а к 8 марта – 10 открыток. На сколько больше Наташа <u>отправила</u> открыток к этим двум праздникам, чем <u>получила</u>?

с. 47,№8

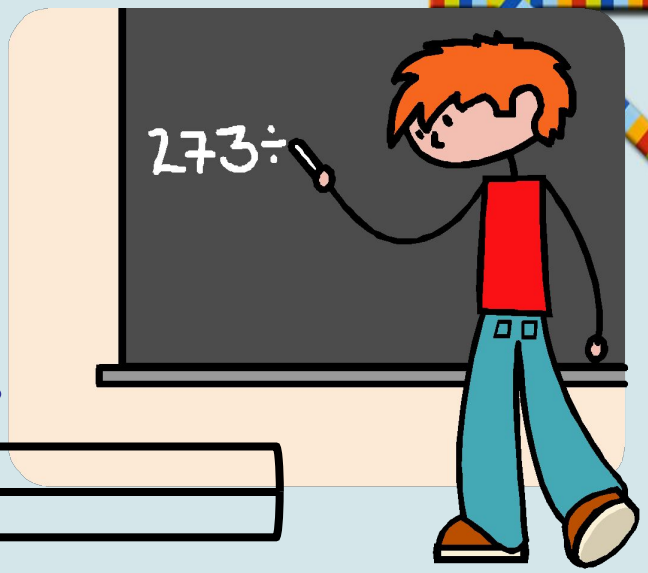

16 + 9 от.

Отправила

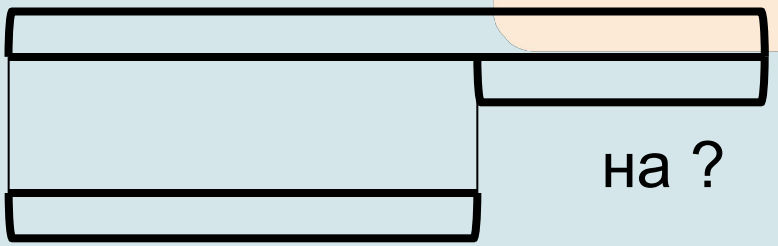

Получила

на ?

12 + 10 от.

1).16 + 9 = 25 (от)

2).12 + 10 = 22 (от)

3).25 – 22 = 3 (от)

Ответ: на 3 открытки.

Итог урока

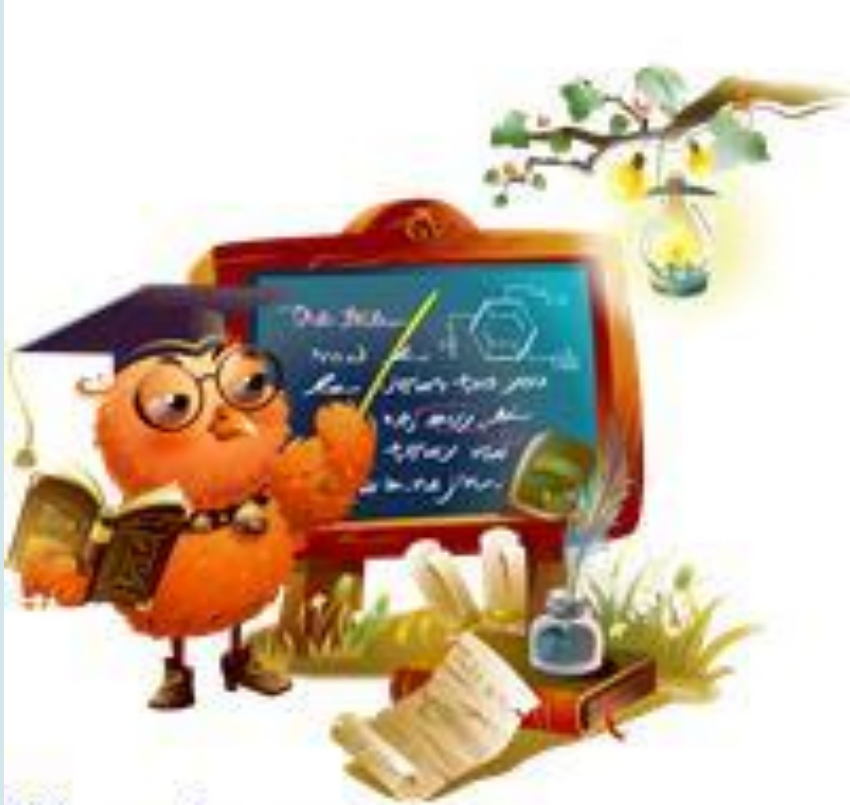

Домашнее задание

с.46 №3, с.47 №7

Презентацию выполнила:
Котельникова Юлия Владимировна
учитель МОУ СШ №34
г.Волгограда