Больше, меньше, столько же

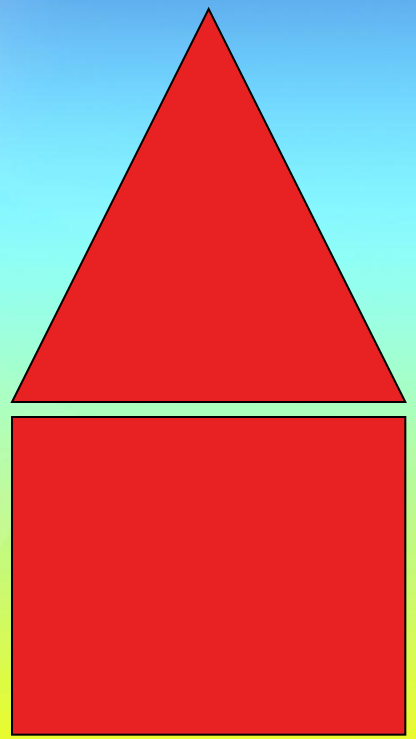

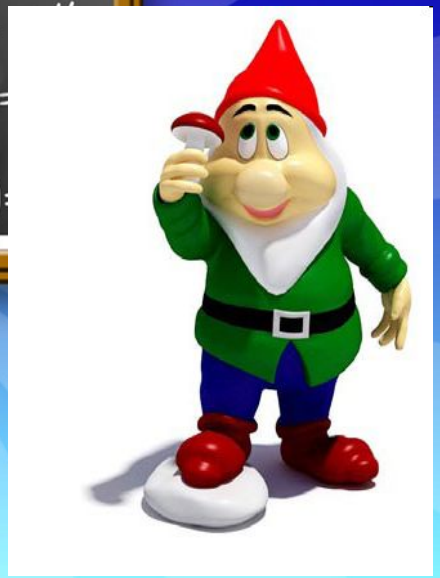

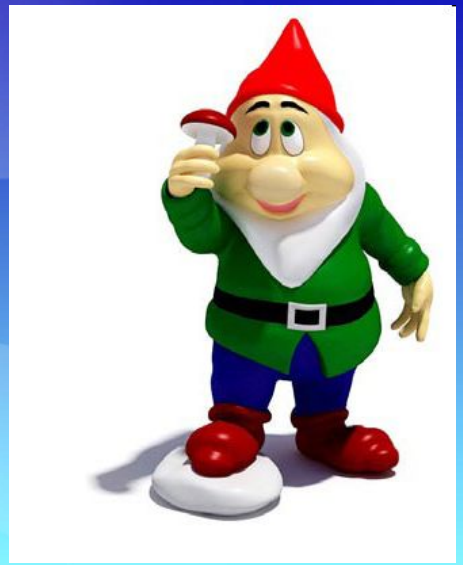

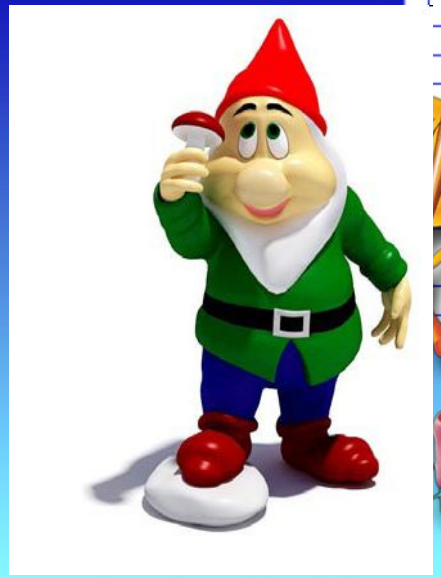

- Положите в верхней правый угол красный кружок,
- в нижний левый угол – синий,
- выложите в центре фигуру домика с красной треугольной крышей и красным квадратом в основании

А у вас так же получилось?

Кого больше?

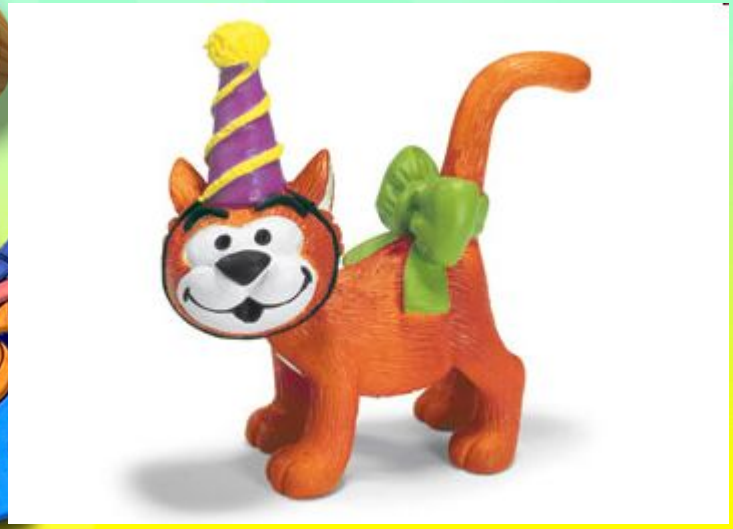
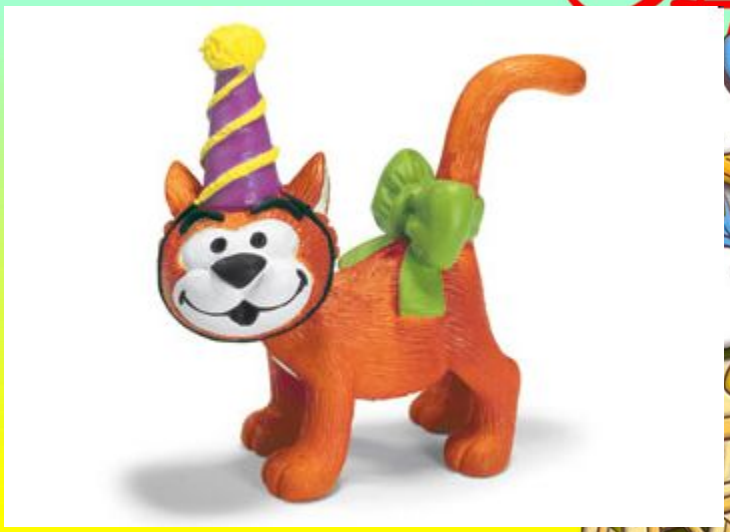

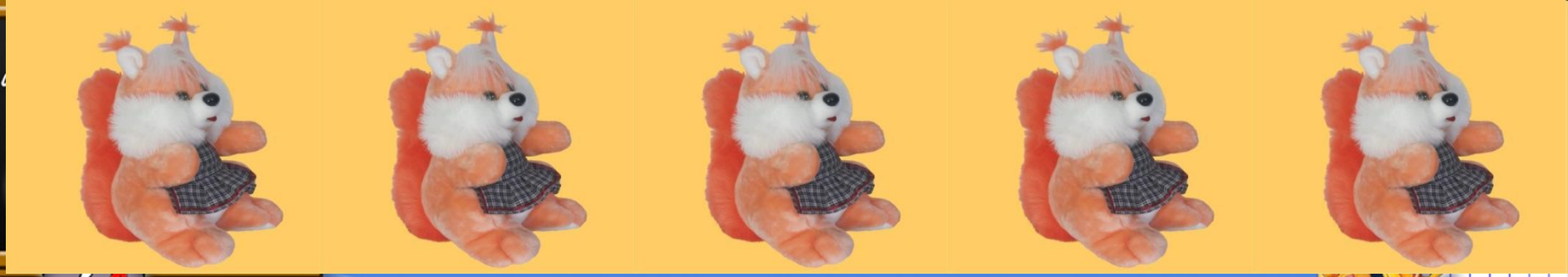

- Нарисуйте столько синих кружков, сколько на доске белочек.

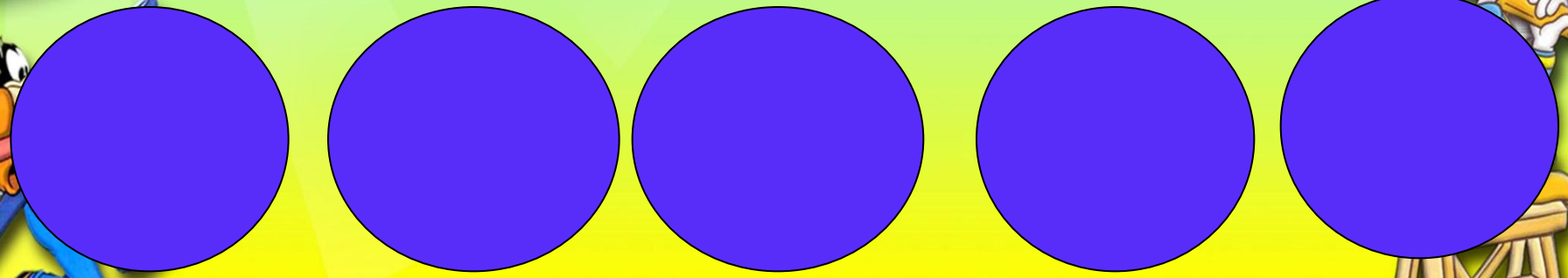

Нарисуйте столько красных кружков, сколько на доске зайчиков.

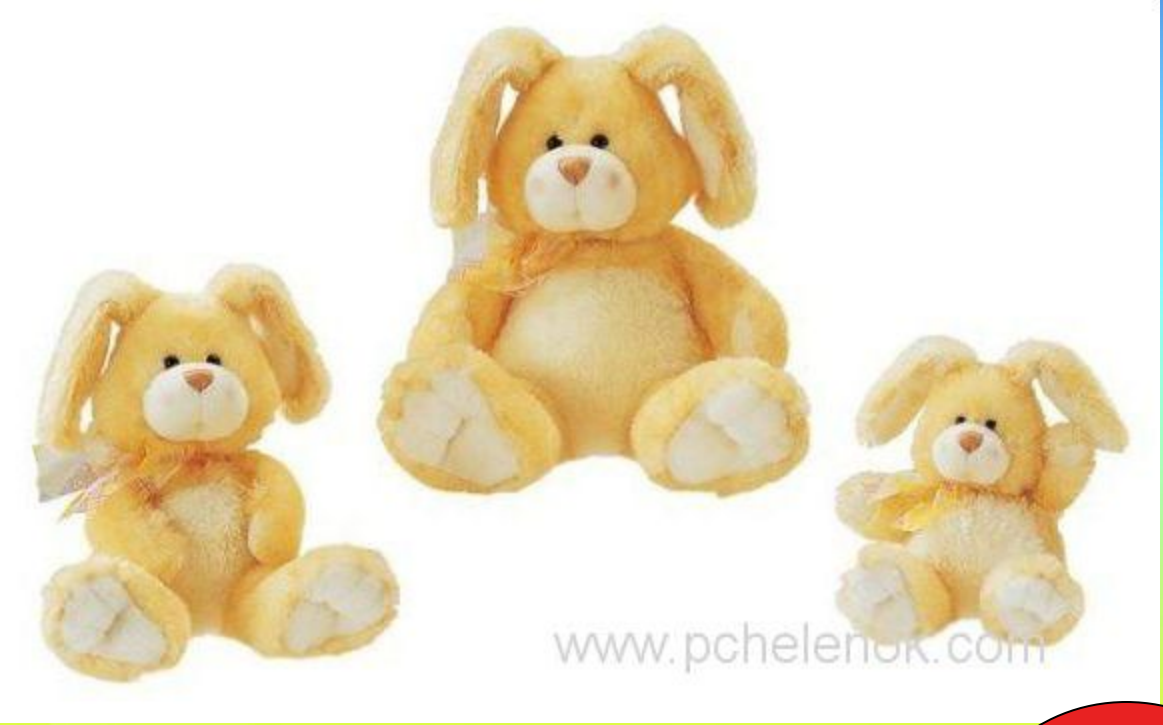

Каких квадратов больше?

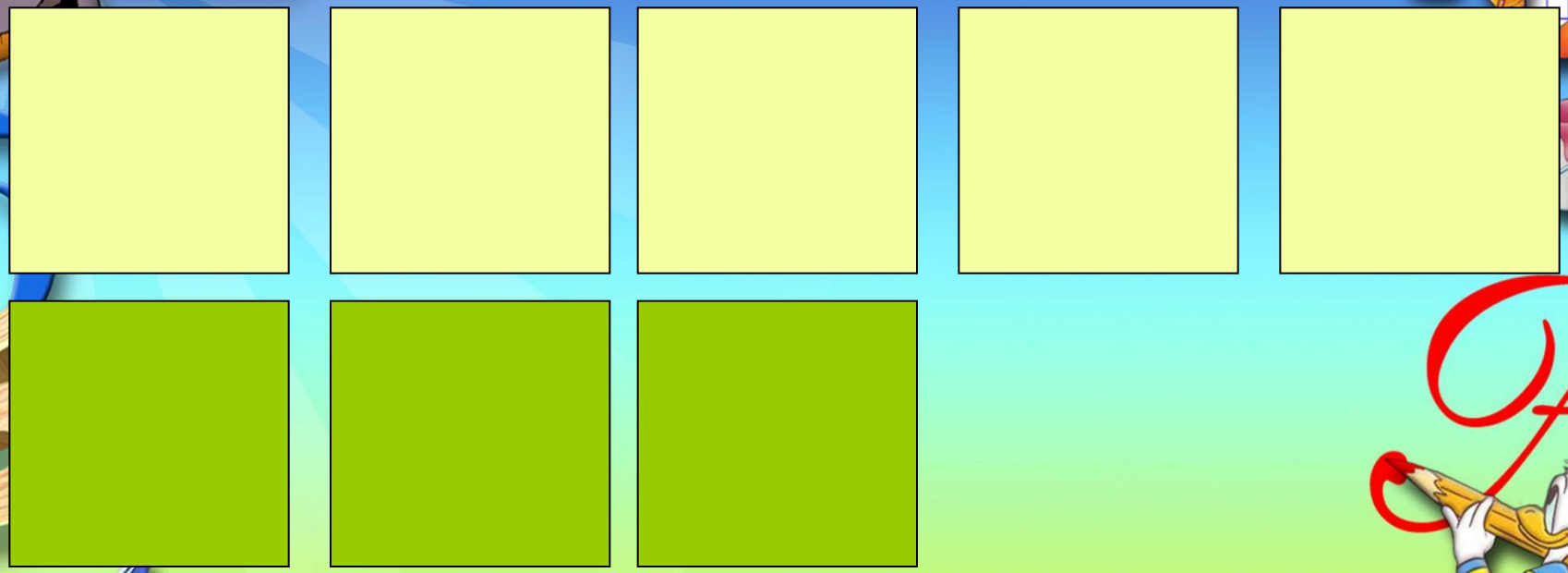

Установим парное соответствие.

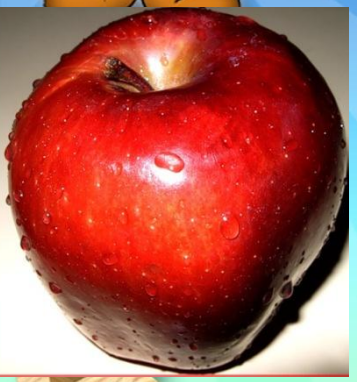

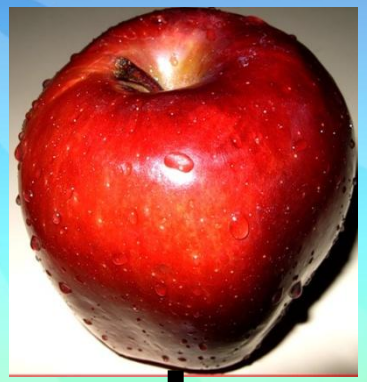

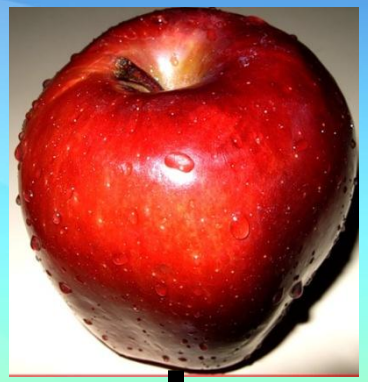

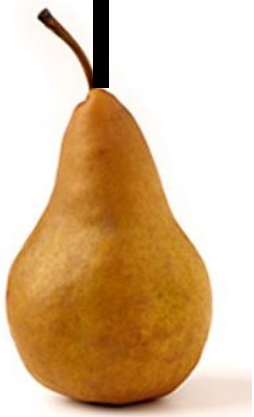

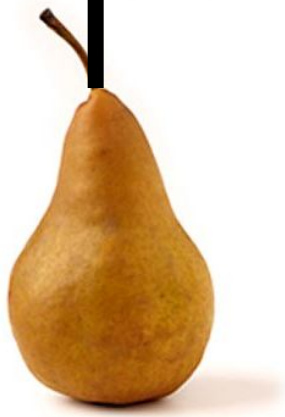

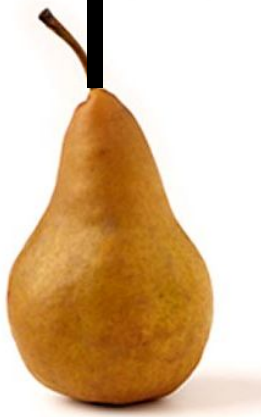

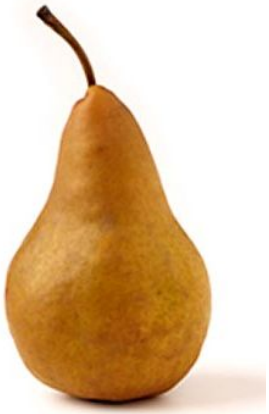

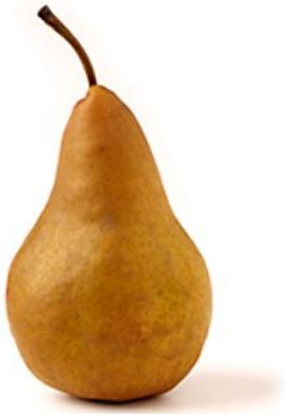

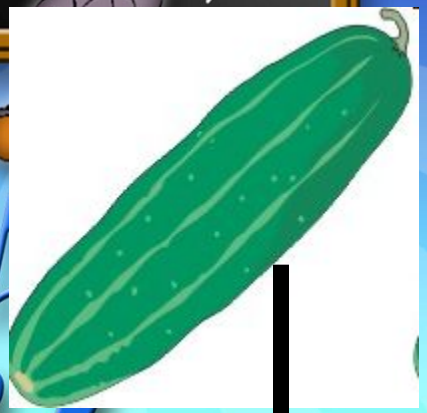
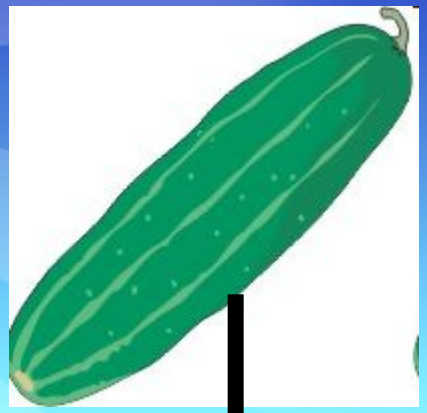
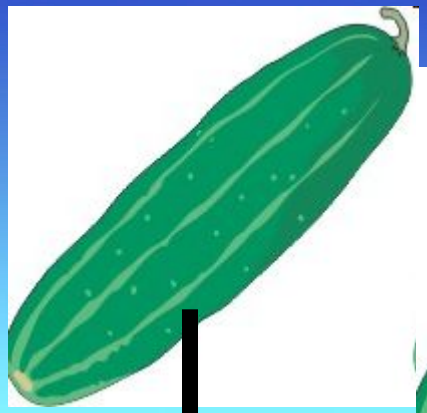
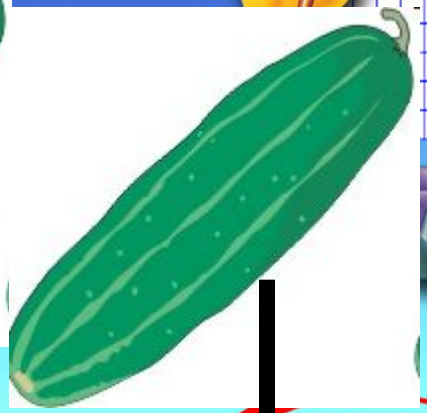
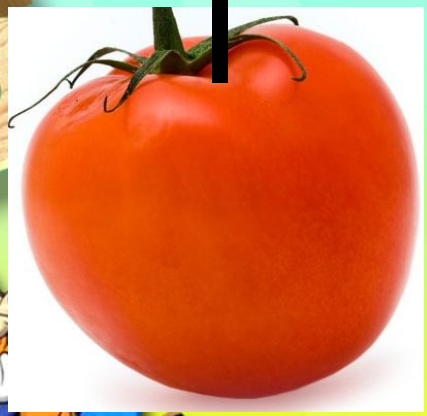
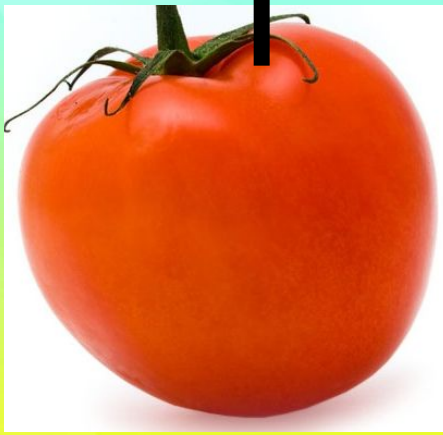
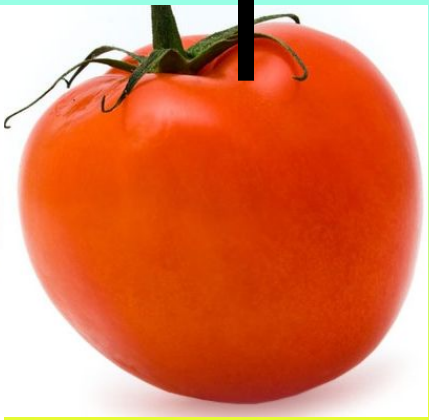
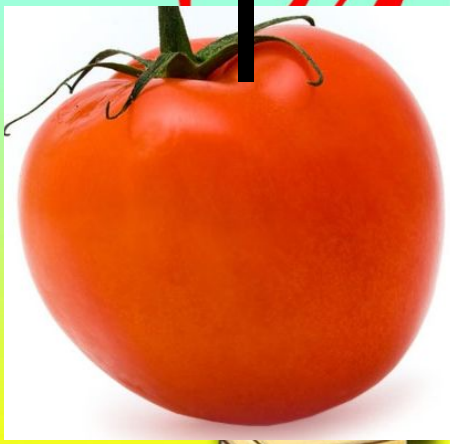