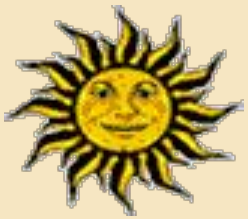

Интегрированный урок

математики и окружающего мира

***1** класс*

Учитель начальных классов: Родина Светлана Николаевна.

www.krassota.com

Тема:

"Числа 1 - 10 . Закрепление".

Цели урока:

- ***1Учебные:***
- Закрепить последовательность натурального ряда чисел от 1 до 10;
- состава чисел от 2 до 10;
- продолжить работу по формированию умения сравнивать числа и числовые выражения.
- ***2.Развивающие:***
- Развивать стремление к математическим поискам на уроке;
- развивать память, логическое мышление, внимание, сообразительность;
- развивать умение правильно решать примеры в пределах 10;
- ***3.Воспитательные:***
- воспитывать чуткое, бережное отношение к животным; показать
- неразрывную связь математики с окружающим миром.

Рефлексия настроения и эмоционального состояния

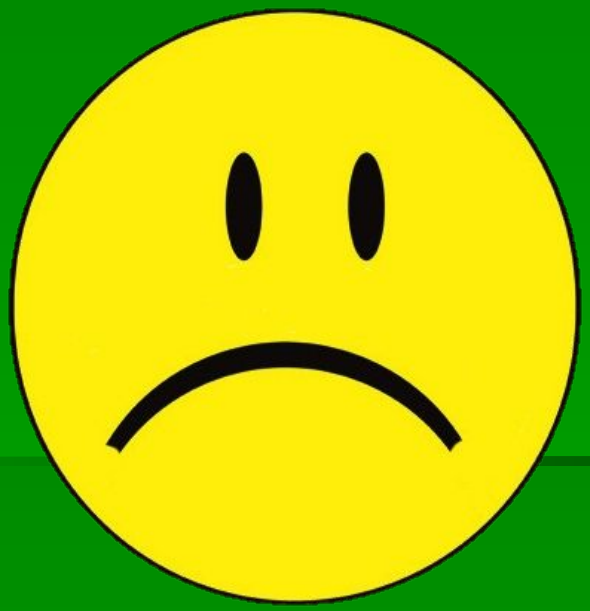

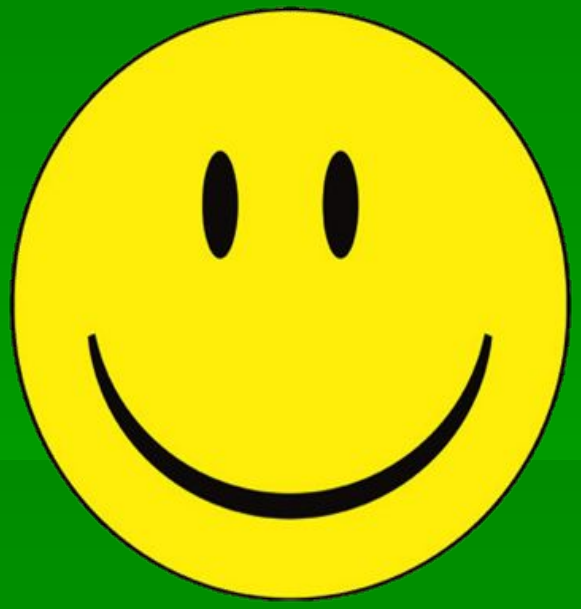

«ЗООПАРК»

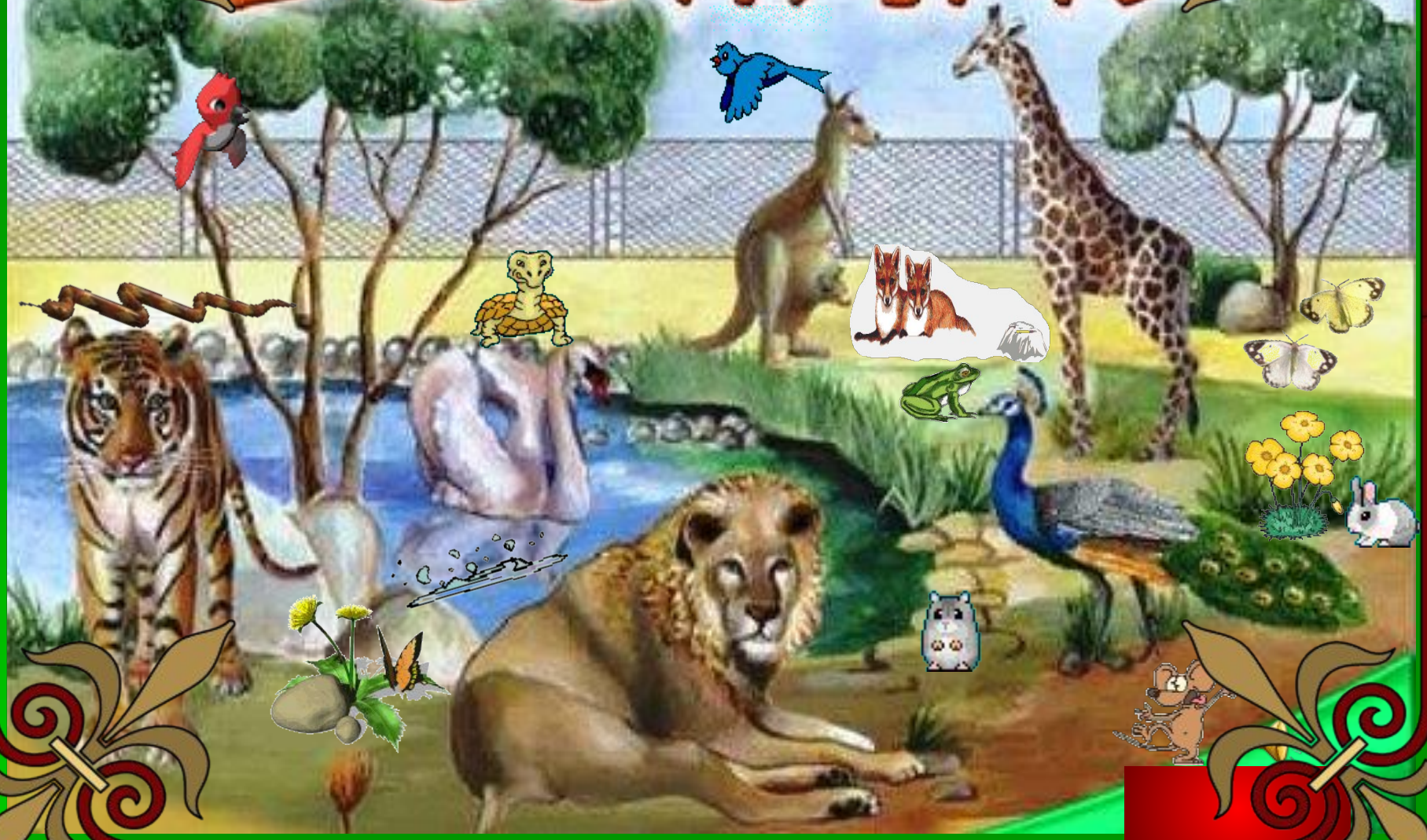

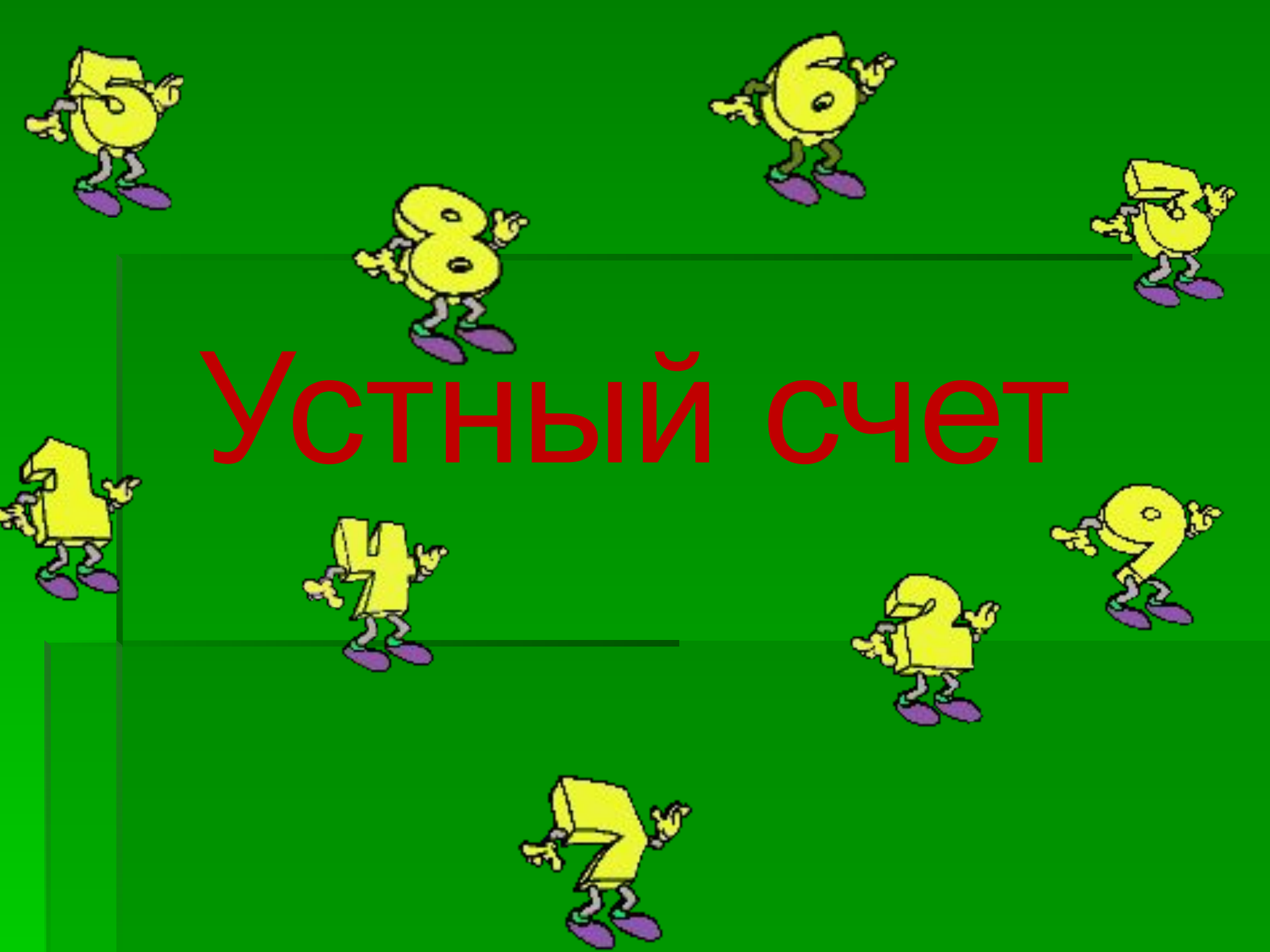

Устный счет

Игра
«ДЖУНГЛИ»

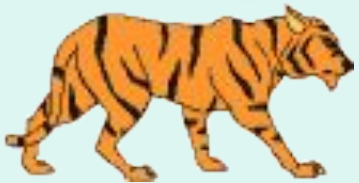

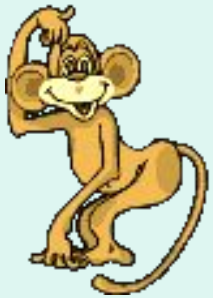

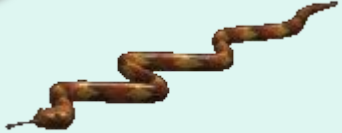

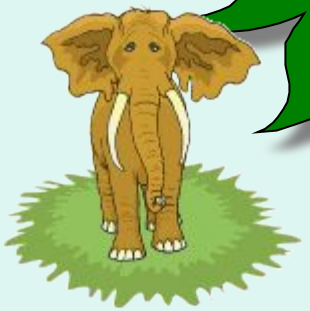

Правила игры

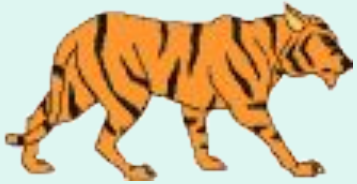

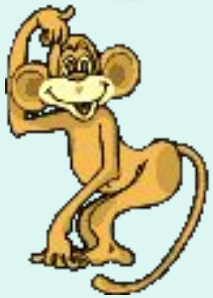

- Ты попал в математические джунгли.
- Это опасный мир!
- Будь внимателен!
- Если правильно решишь пример –тебя ожидает встреча с травоядным животным.
- Если ошибешься – встретишься с опасным хищником!

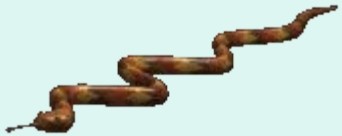

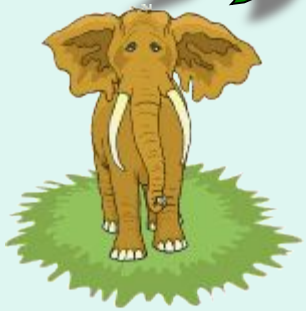

4 + 5

7

6

10

8

9

3 + 5

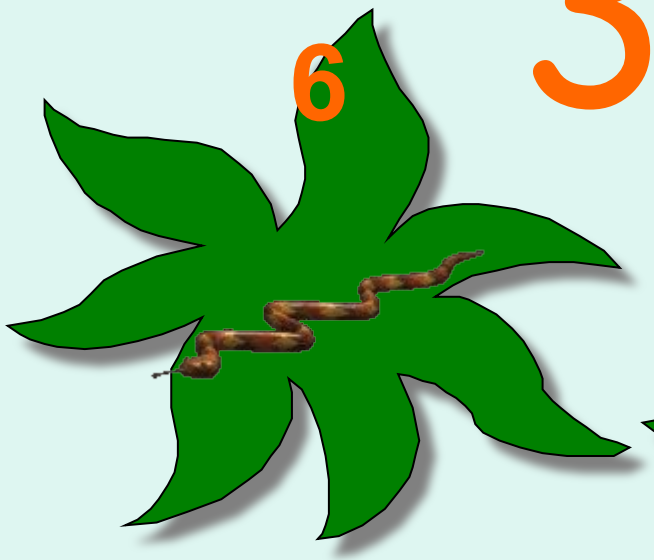

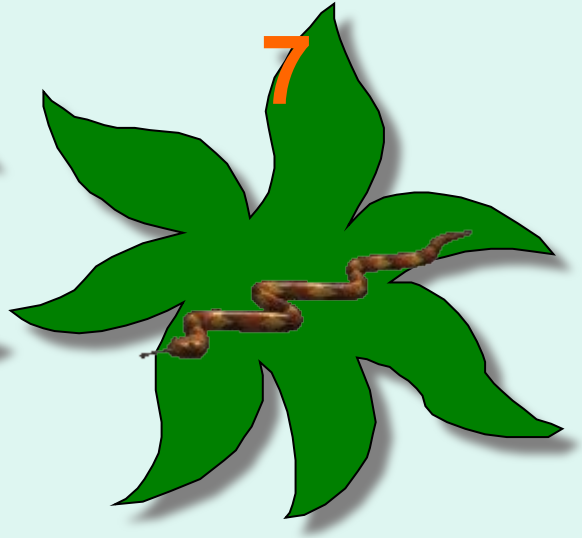

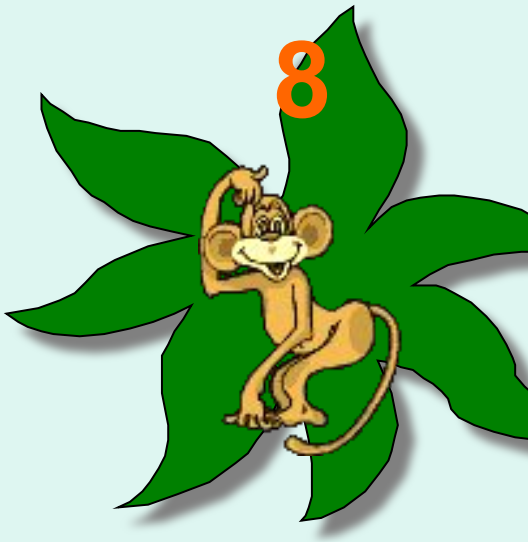

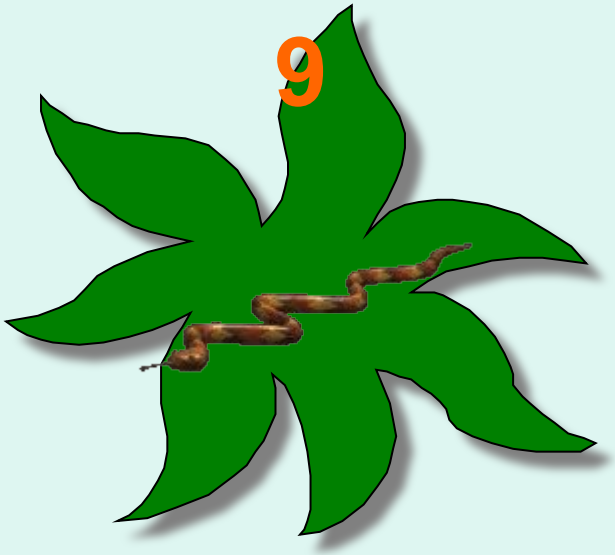

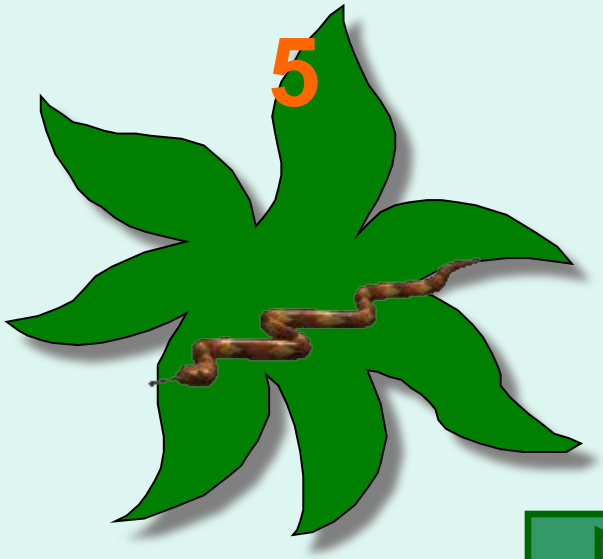

8 - 6

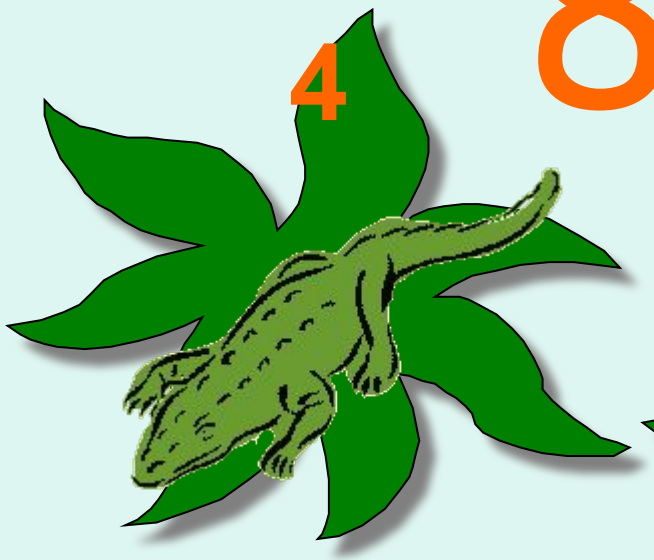

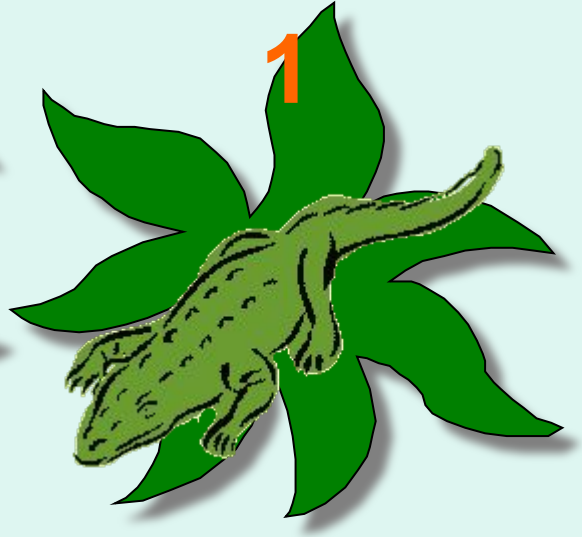

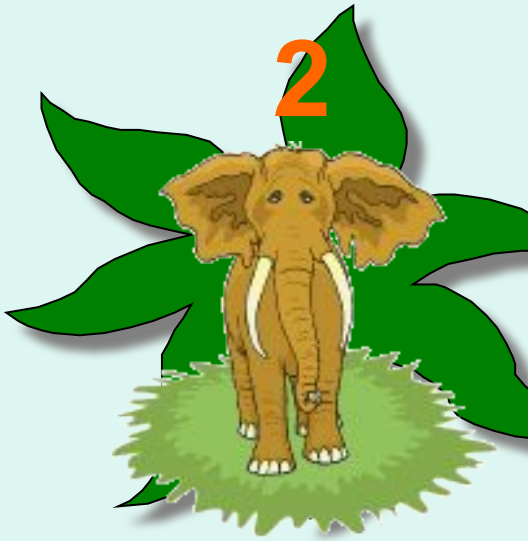

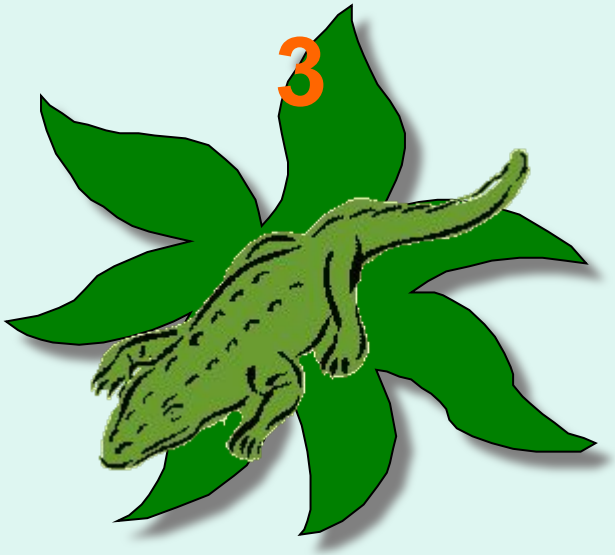

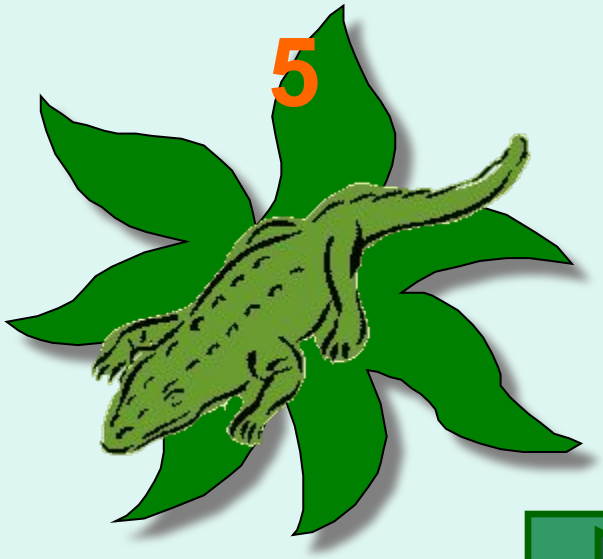

Поздравляем!

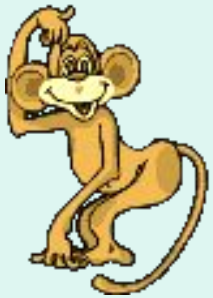

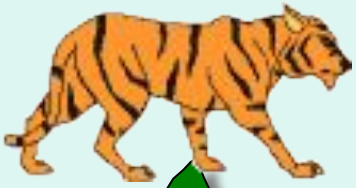

Ты благополучно выбрался из джунглей!

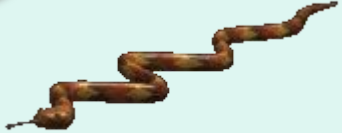

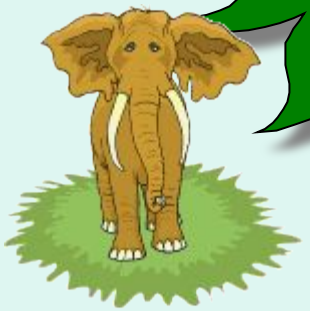

Какие цифры потерял Вова?

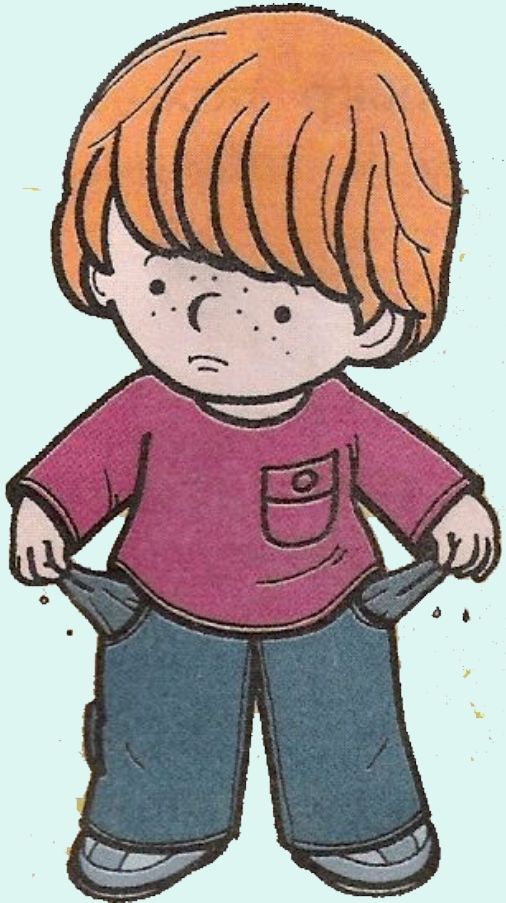

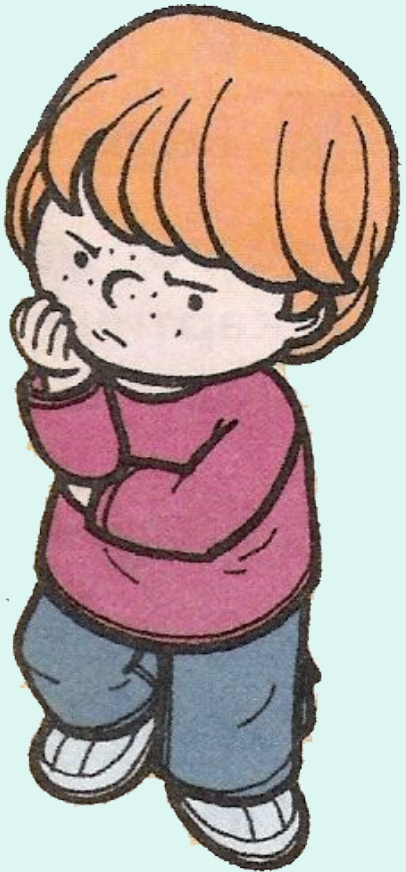

1 2 .3. 4 5 .6. 7 8 .9. …

22 октября

Классная работа.

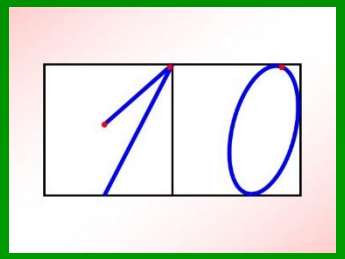

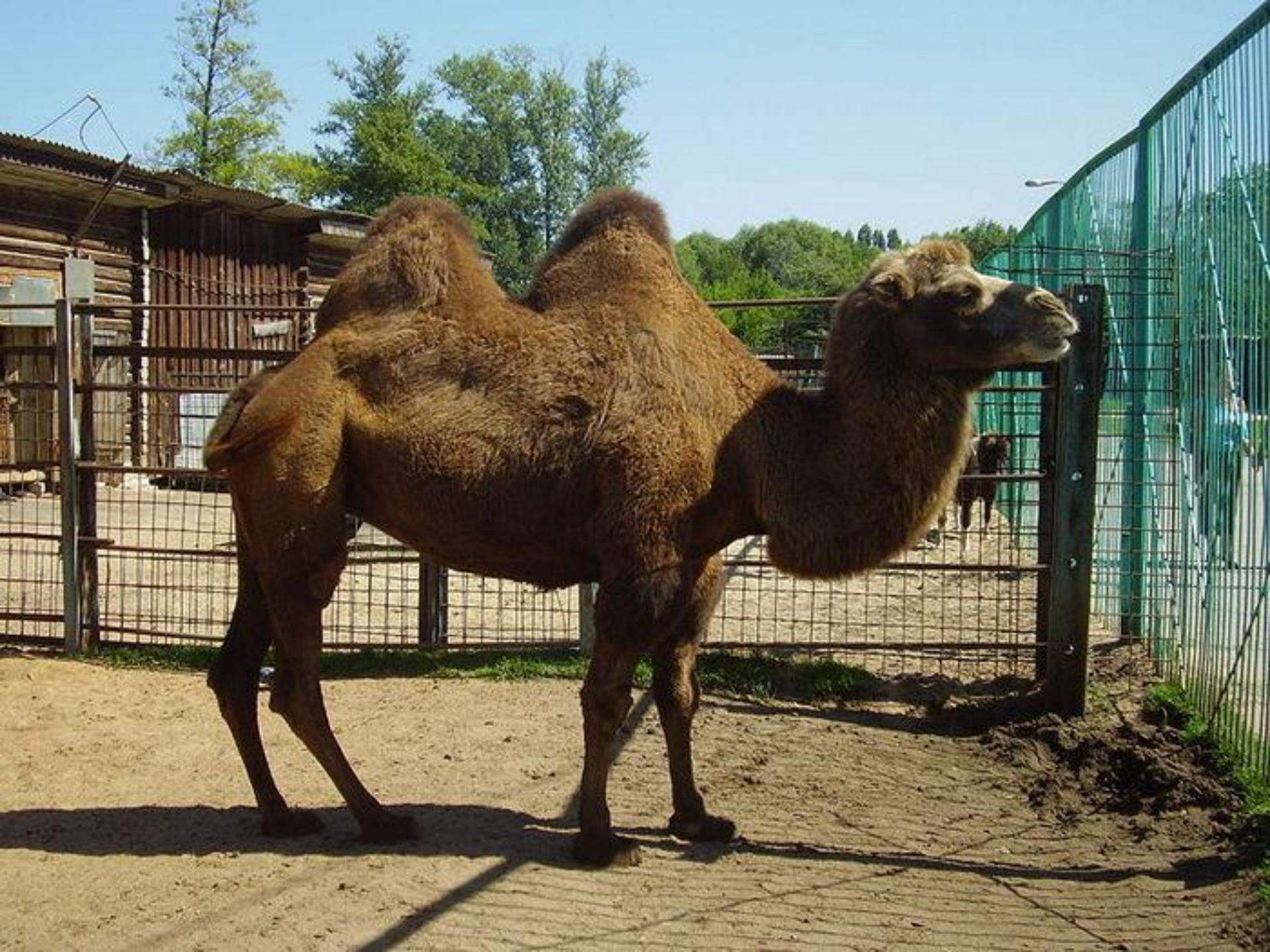

Работа с учебником.

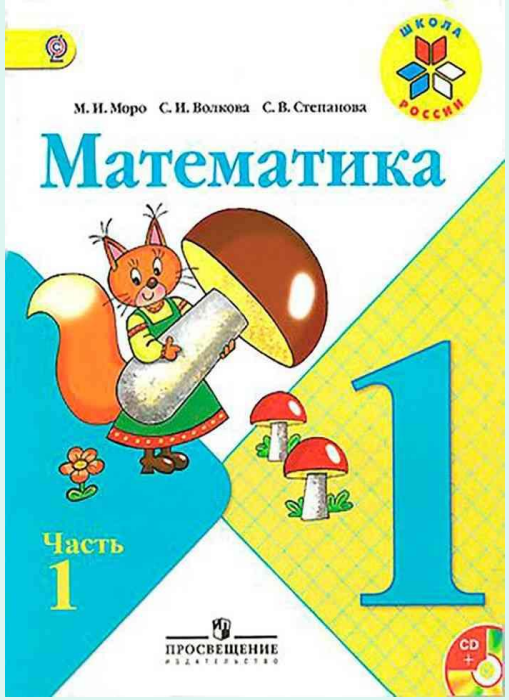

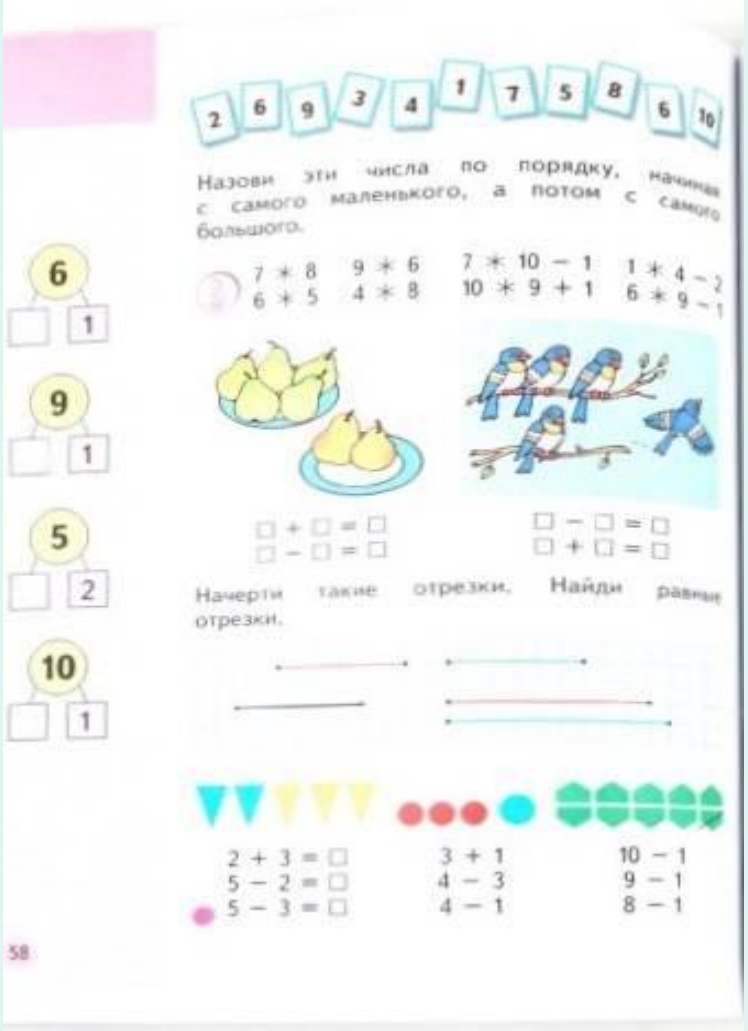

2 6 9 3 4 1 7 5 8 6 10

Назови эти числа по порядку, начиная с самого маленького, а потом с самого большого.

7 * 8 9 * 6 7 * 10 − 1 1 * 4 − 2
6 * 5 4 * 8 10 * 9 + 1 6 * 9 − 1

6 = □ + 1
9 = □ + 1
5 = □ + 2
10 = □ + 1

□ + □ = □
□ − □ = □

□ − □ = □
□ + □ = □

Начерти такие отрезки. Найди равные отрезки.

2 + 3 = □
5 − 2 = □
5 − 3 = □

3 + 1
4 − 3
4 − 1

10 − 1
9 − 1
8 − 1

58

.+.=. .-.=.

.-.=. .+.=.

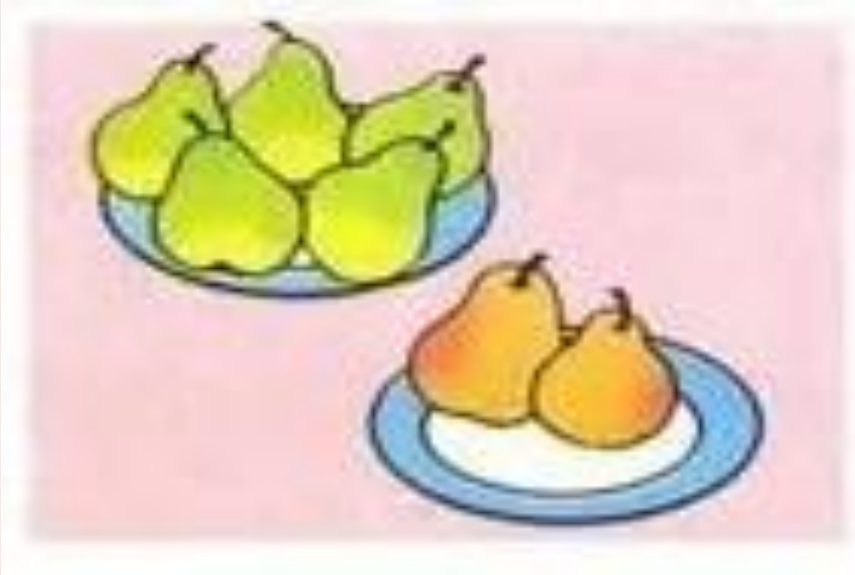

□ + □ = □

□ - □ = □

© Дегтярёва Юлия Владимировна

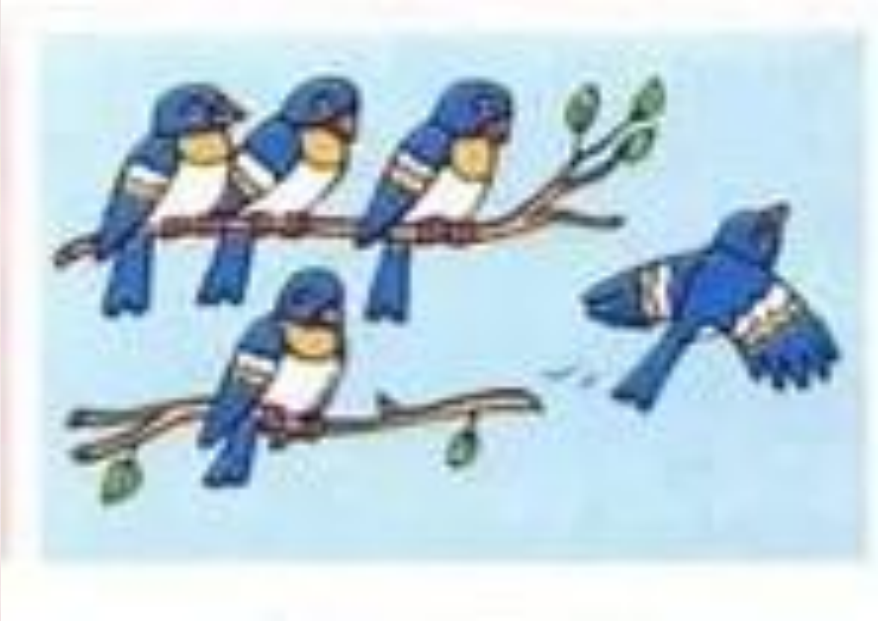

□ - □ = □

□ + □ = □

© Дегтярёва Юлия Владимировна

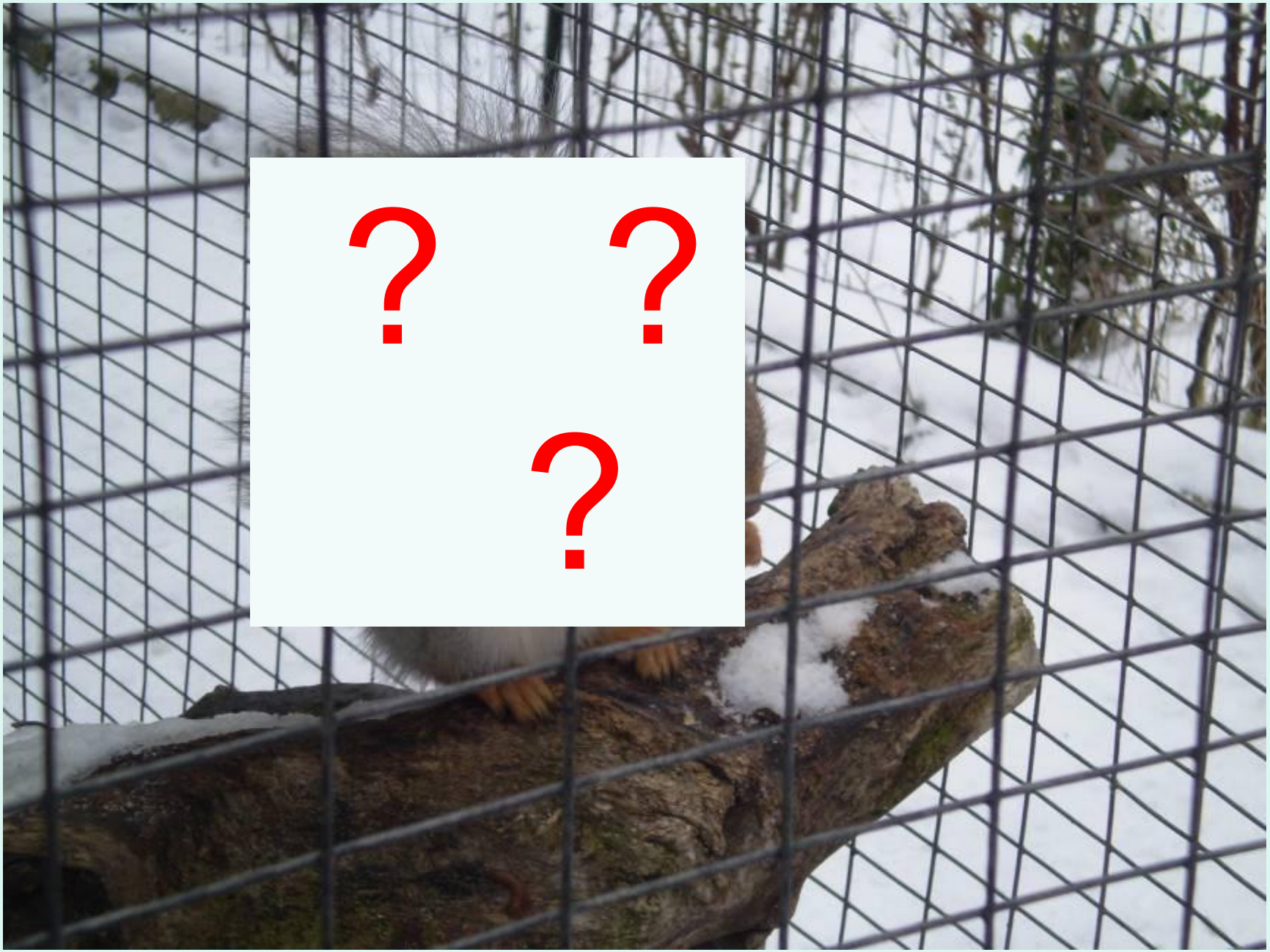

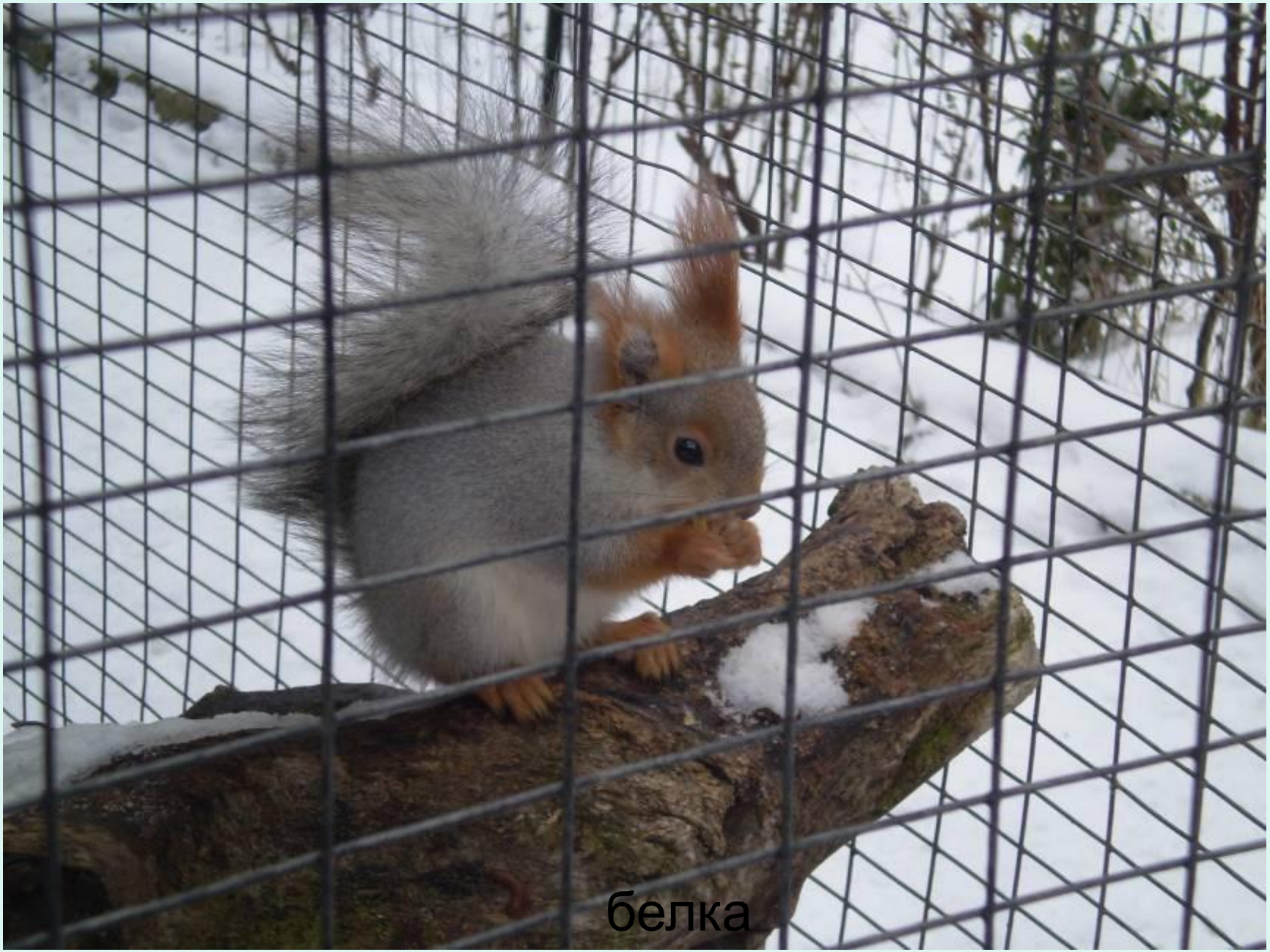
белка

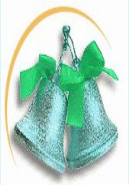

ФИЗКУЛЬТМИНУТКА

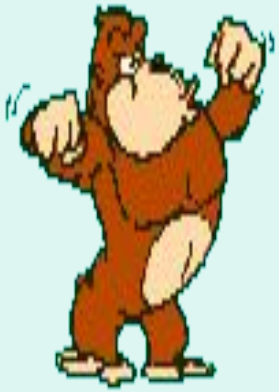

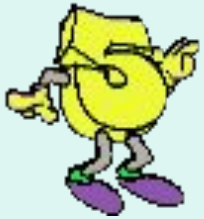

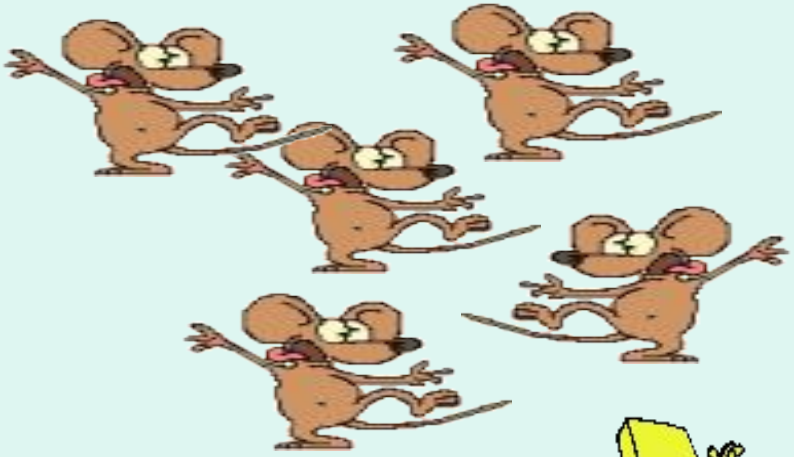

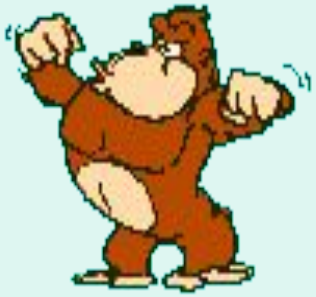

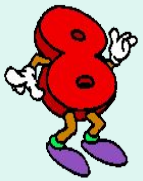

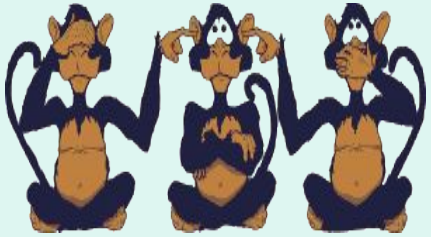

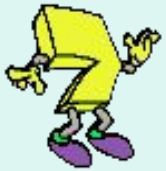

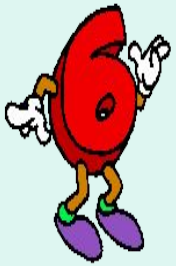

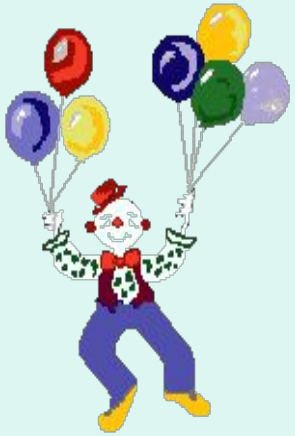

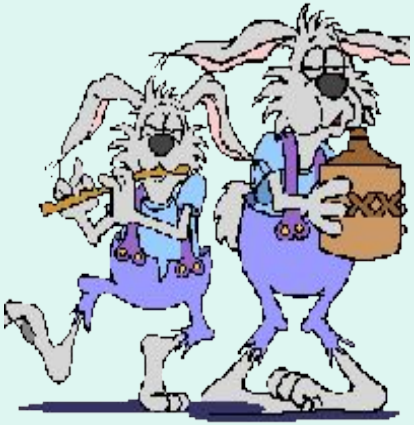

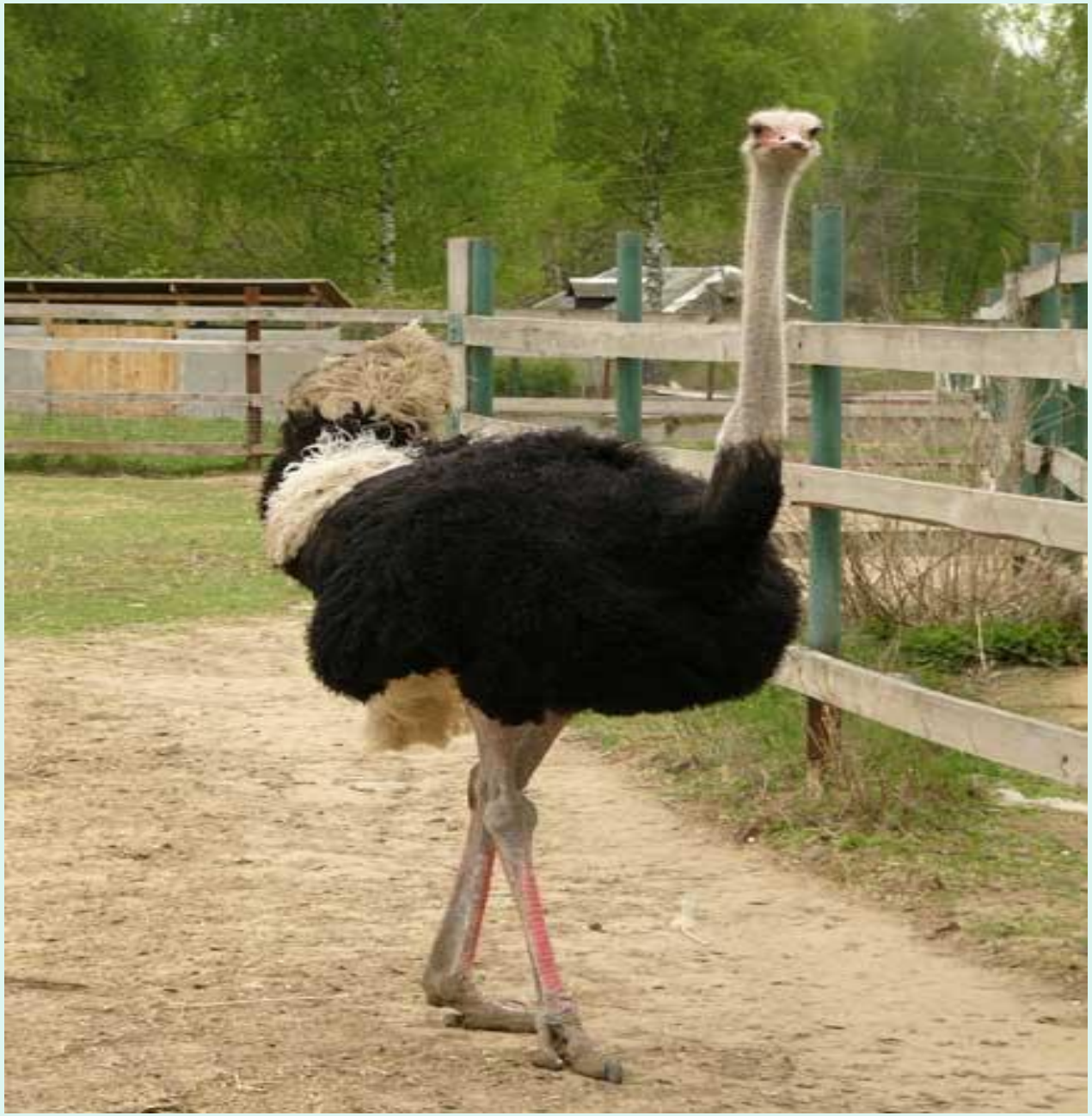

Работа с геометрическим материалом.

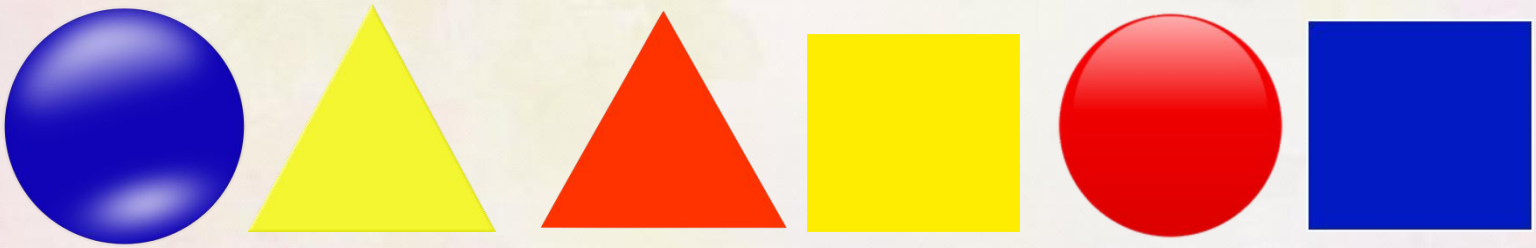

© Дегтярёва Юлия Владимировна

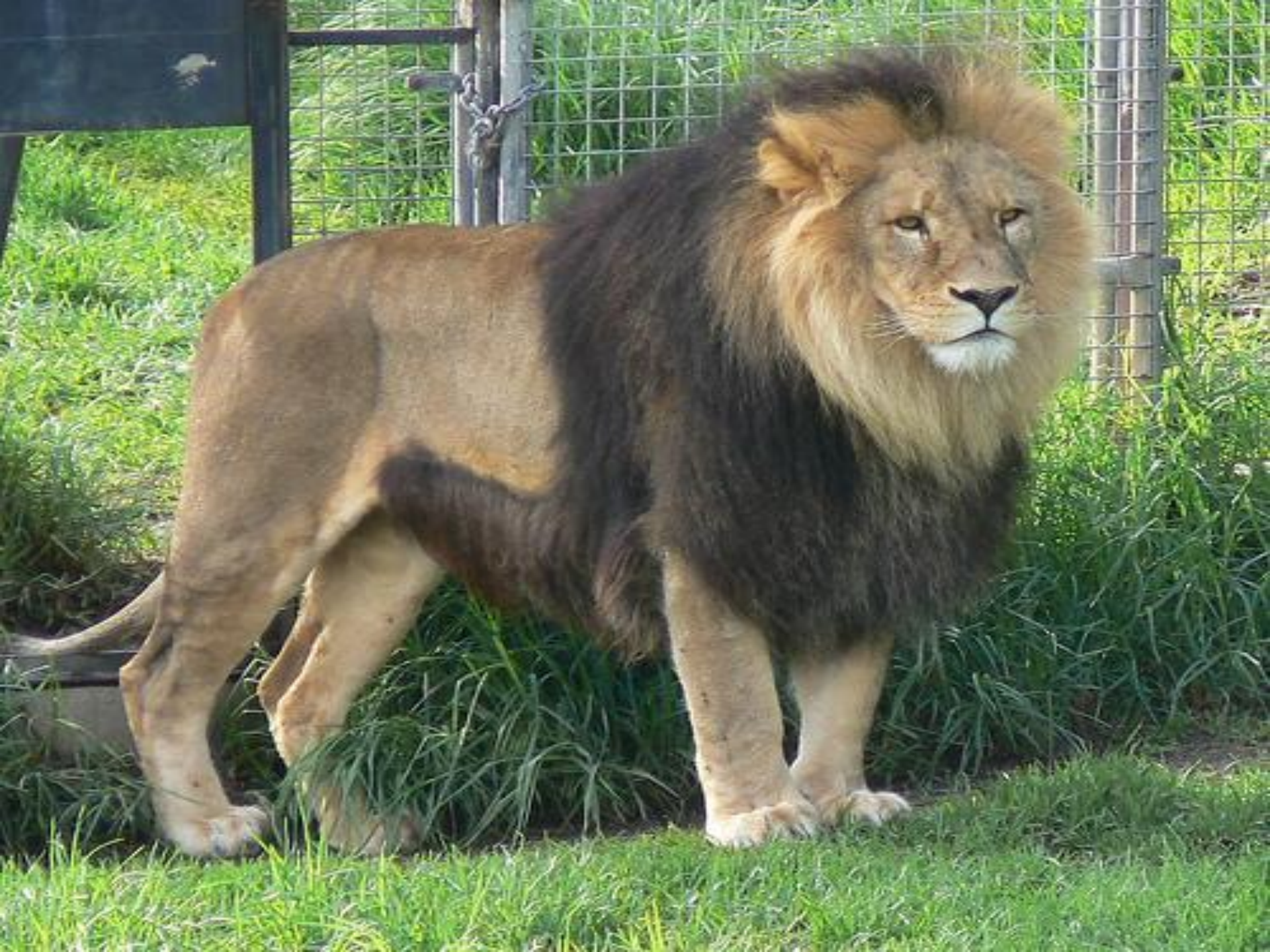

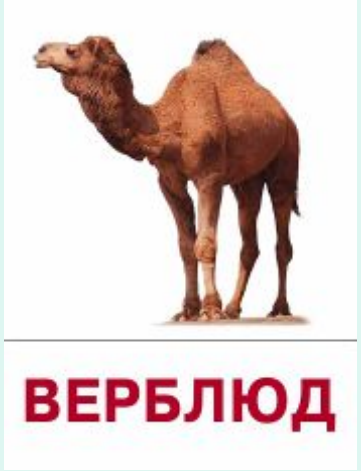

Мы с мамой в зоопарке были,
Зверей с руки весь день кормили.
Верблюда, зебру, кенгуру
И длиннохвостую лису.
Большого серого слона
Увидеть я едва смогла.
Скажите мне скорей, друзья,
Каких зверей видала я?
А если их вы счесть смогли,
Вы просто чудо! Молодцы!

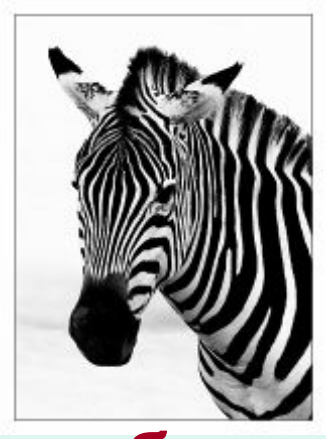

зебра

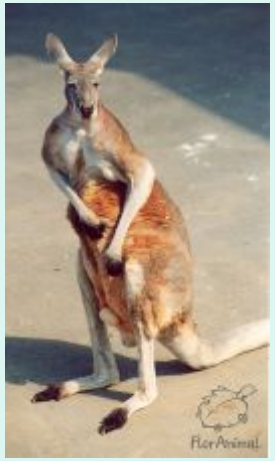

кенгуру

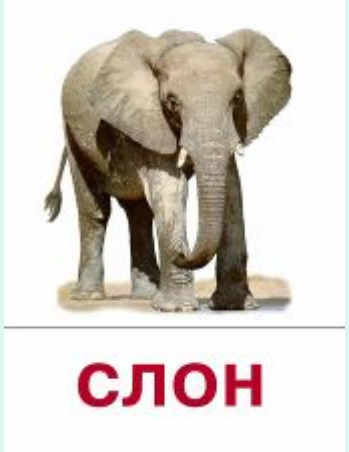

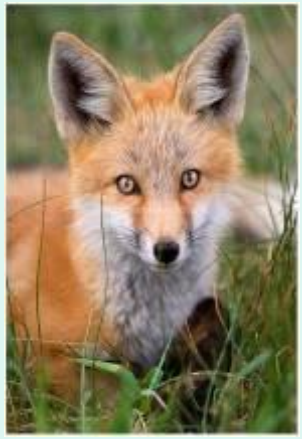

лиса

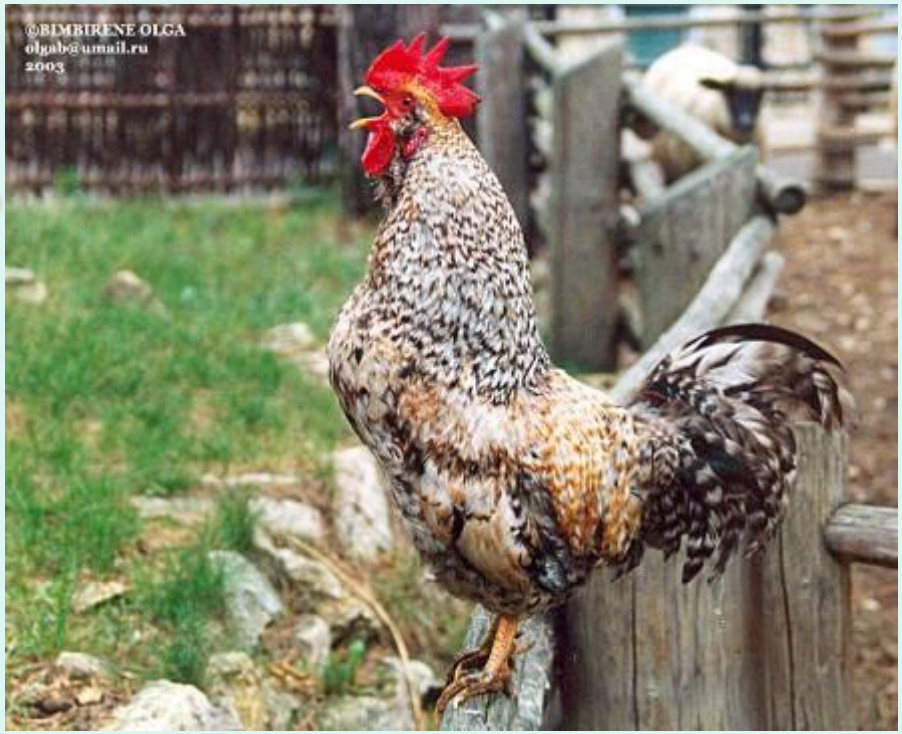

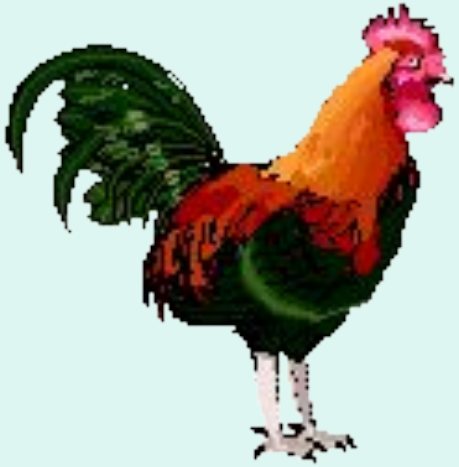

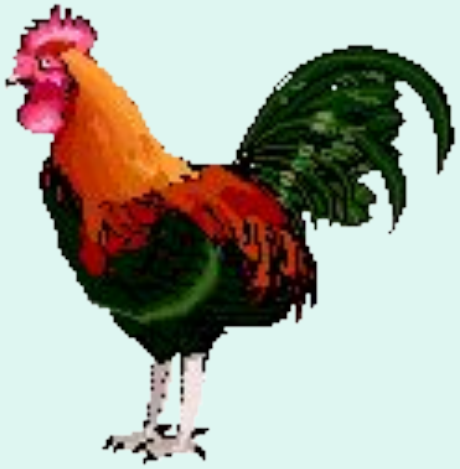

На забор влетел петух,
Повстречал ещё там двух.
Сколько стало петухов?
У кого ответ готов?

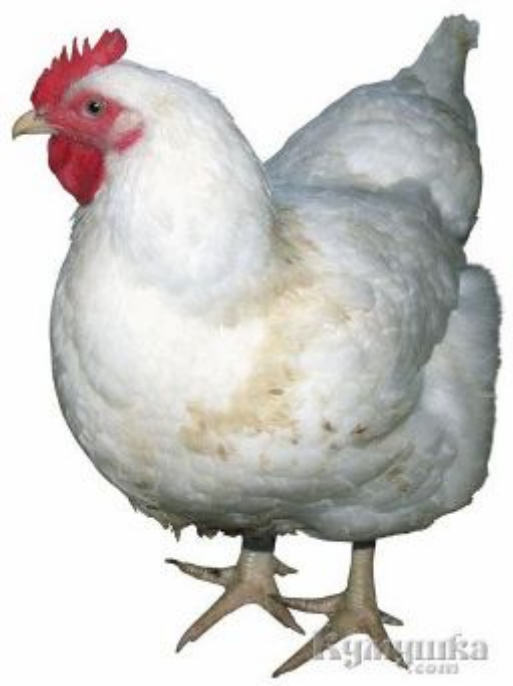

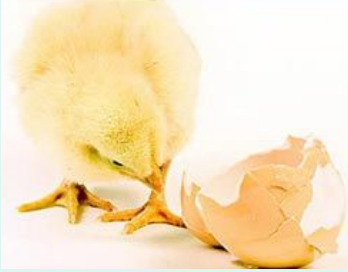

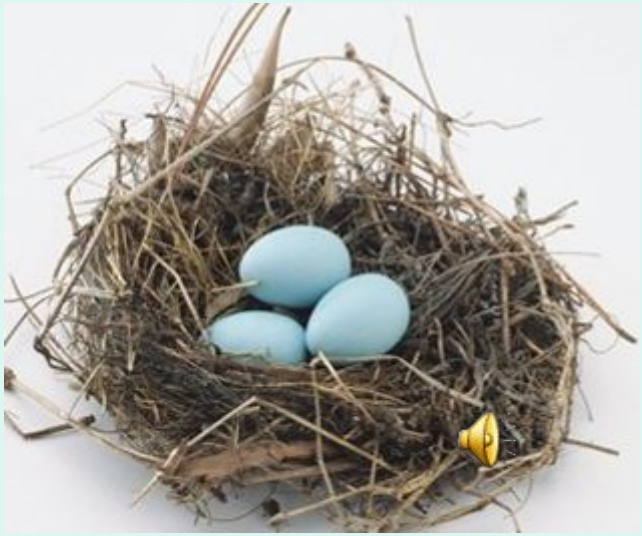

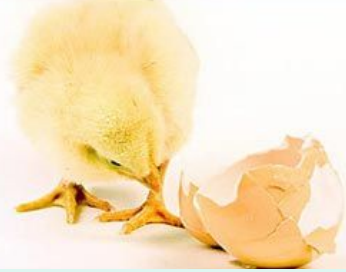

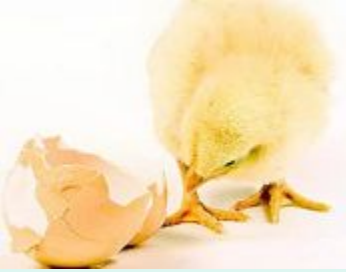

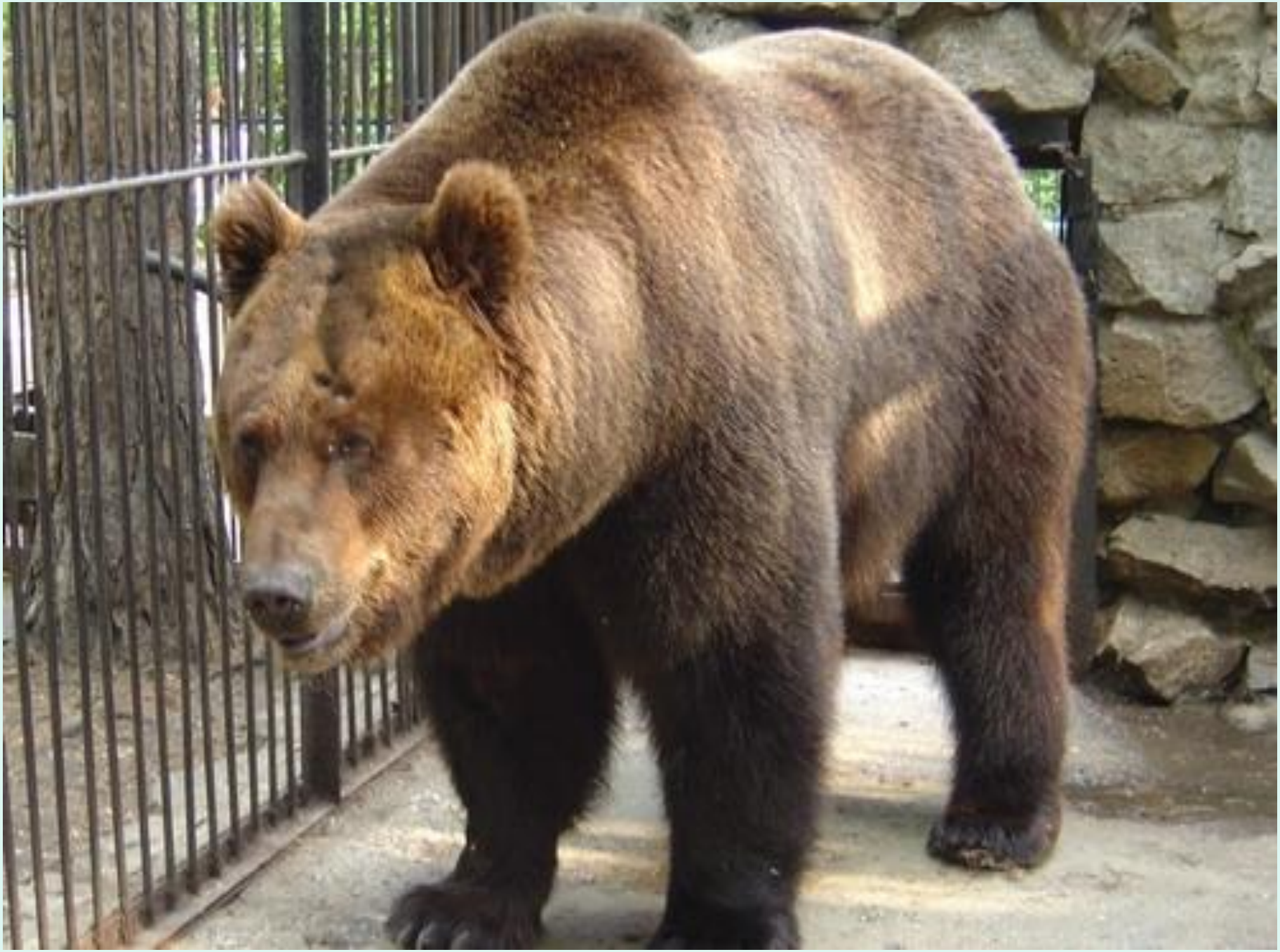

Три цыпленка стоят
На скорлупки глядят.
Три яичка в гнезде
У наседки лежат.
Сосчитай поверней,
Отвечай поскорей:
Сколько будет цыплят
У наседки моей?

Повтори состав чисел

Наряди математические ёлочки

Состав числа 5

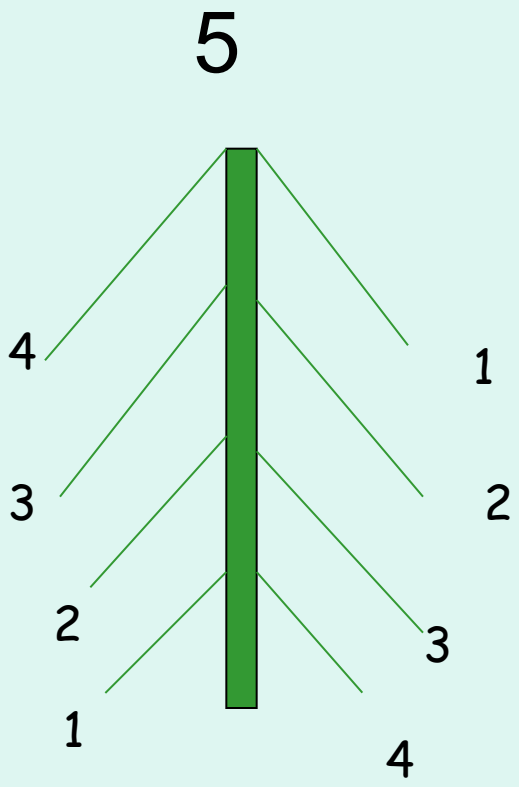

Состав числа 6

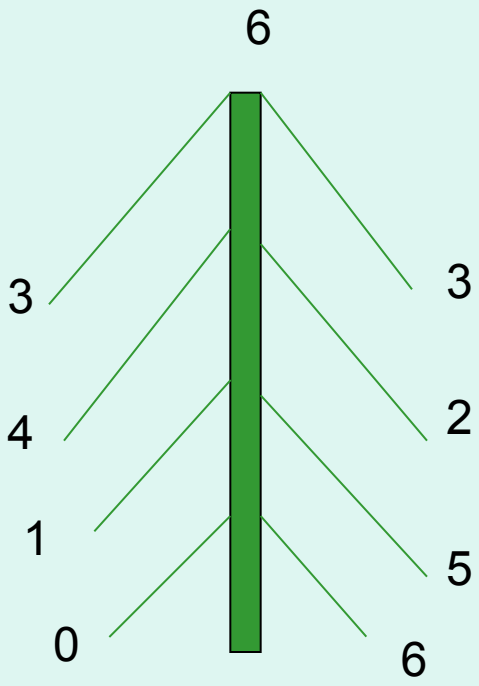

Состав числа 7

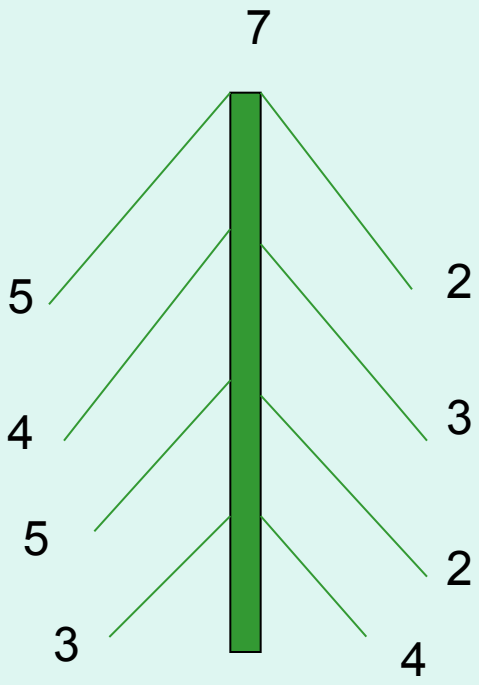

Л Е Б Е Д И

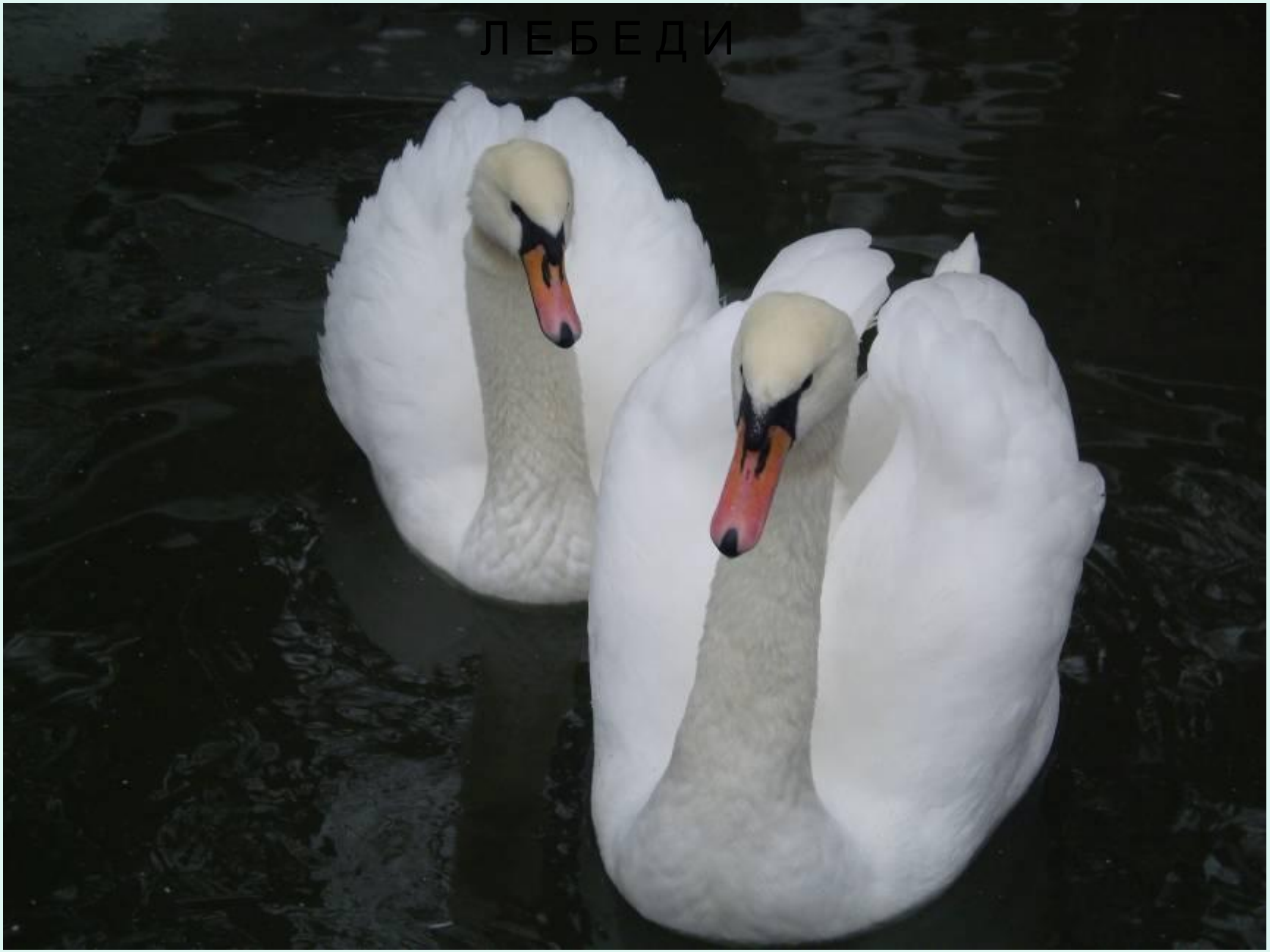

Рефлексия.

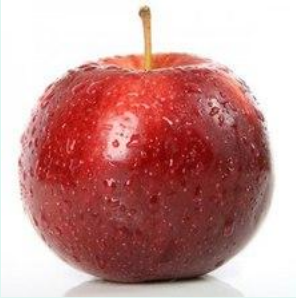

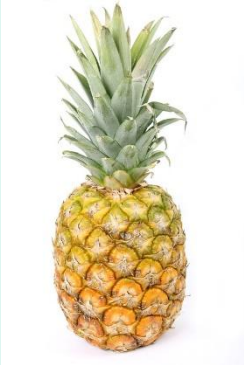

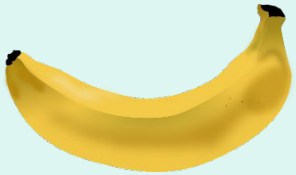

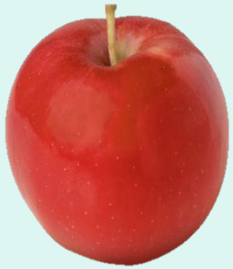

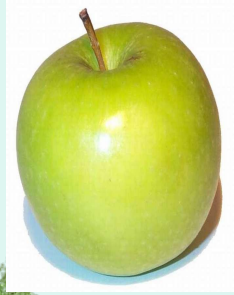

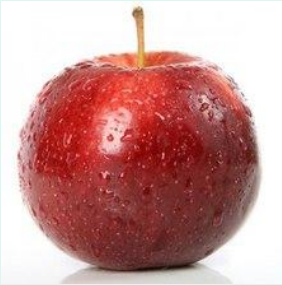

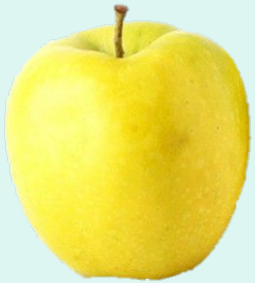

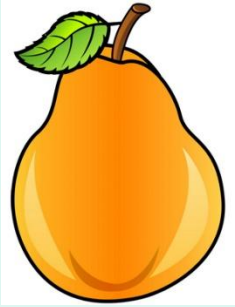

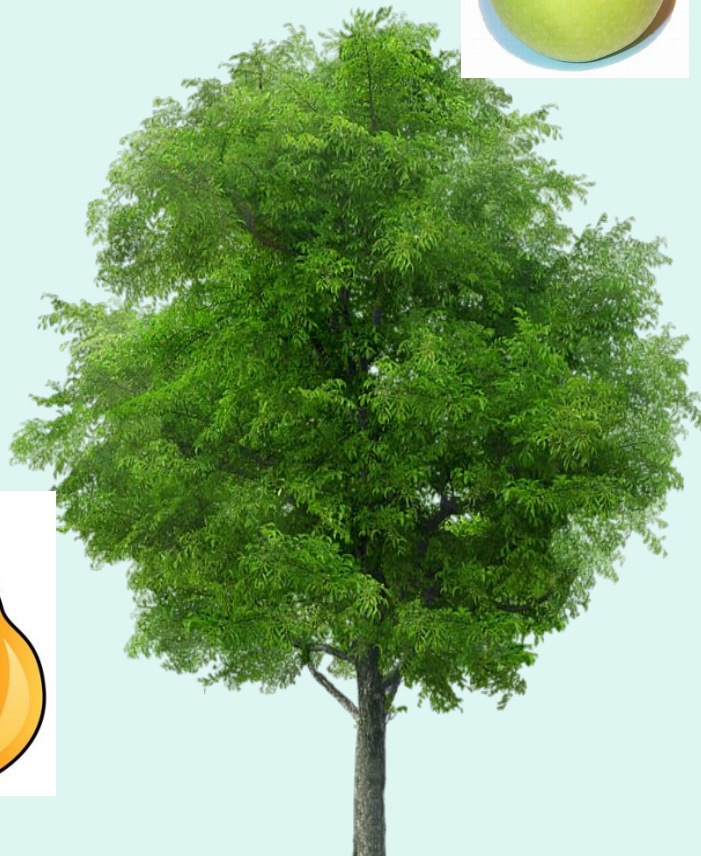