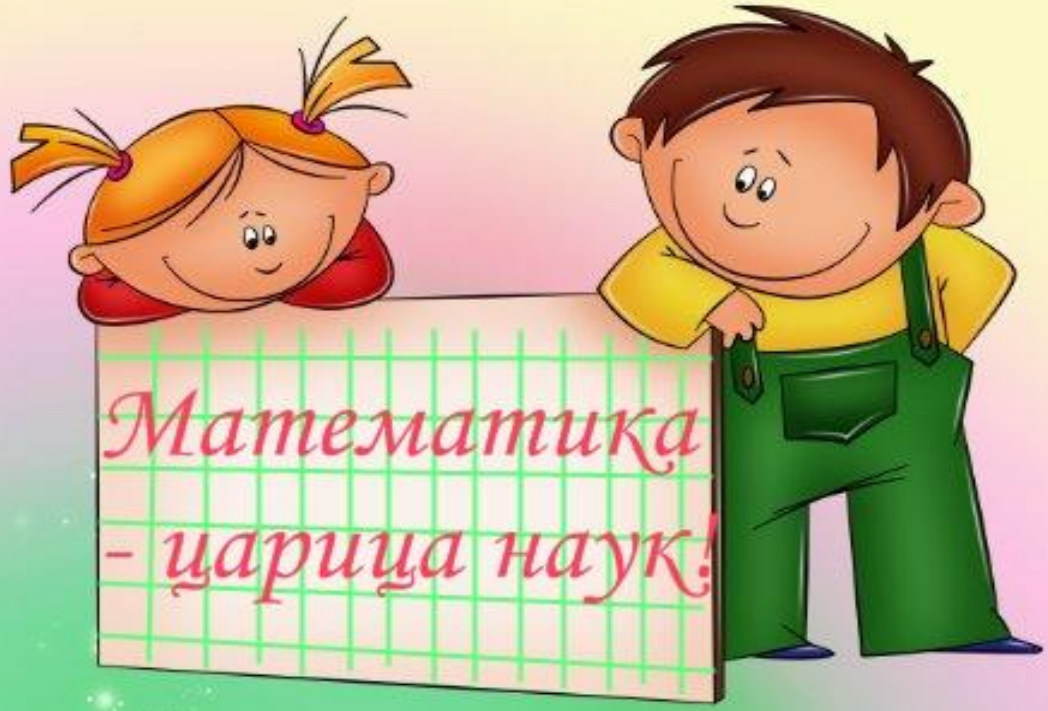
Математика
- царица наук!

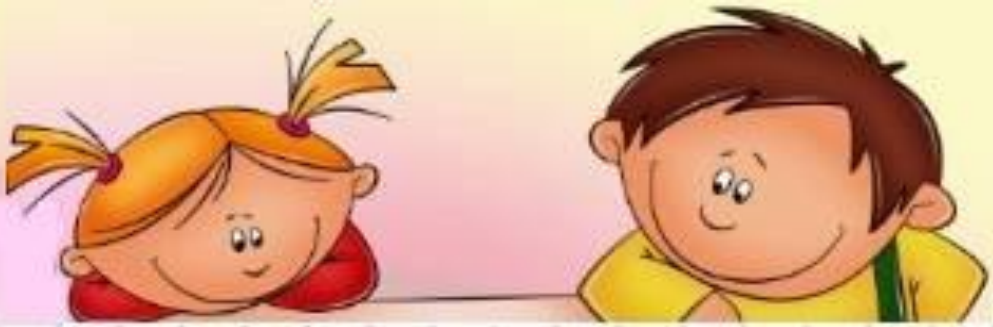

640	51000	81	7	40000	4	63000	210	27000	32000
и	б	о	р	о	д	и	л	д	р

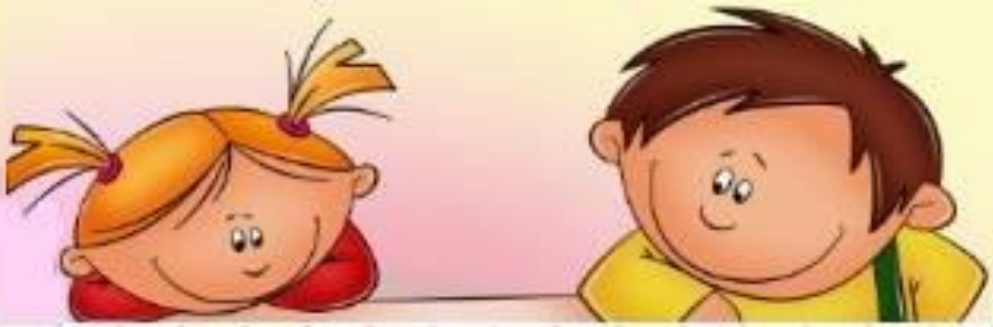

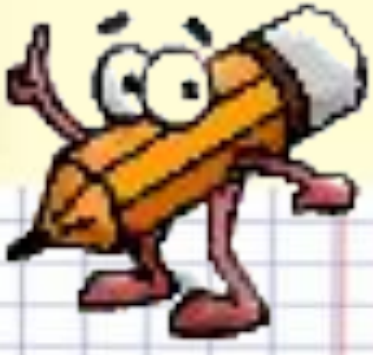

ТЕМА: «ДОЛИ И ДРОБИ»

Мы делили апельсин.

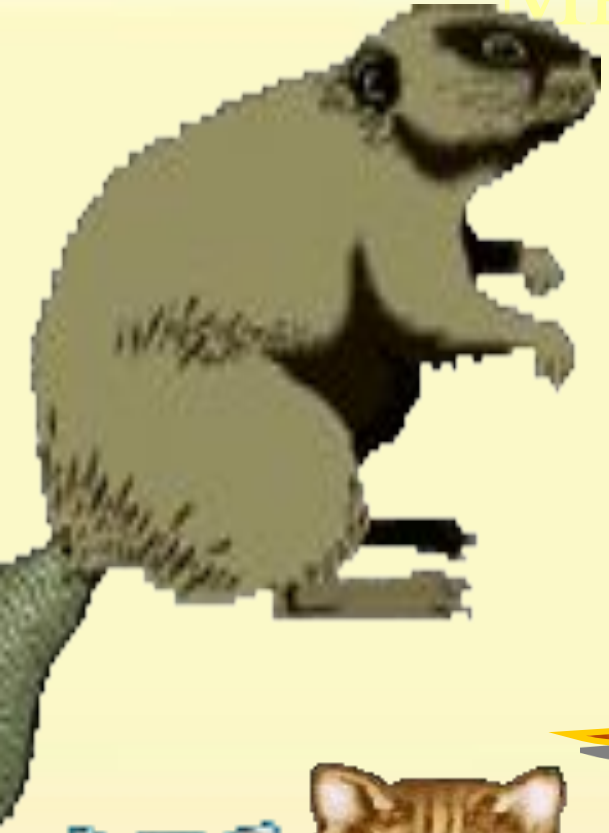

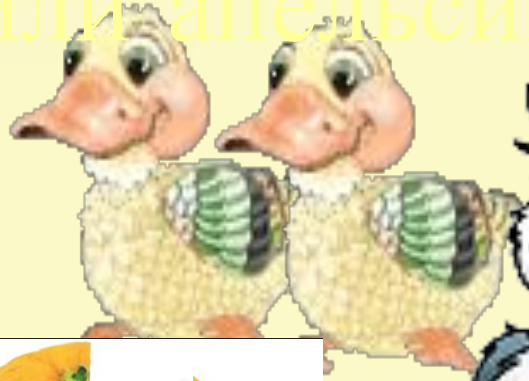

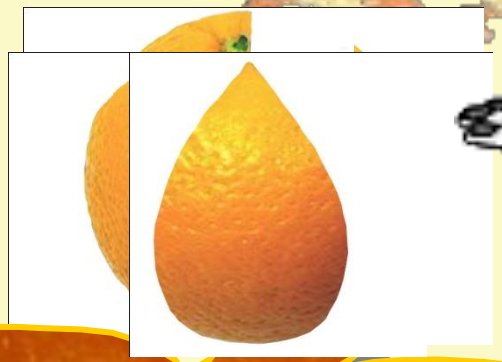

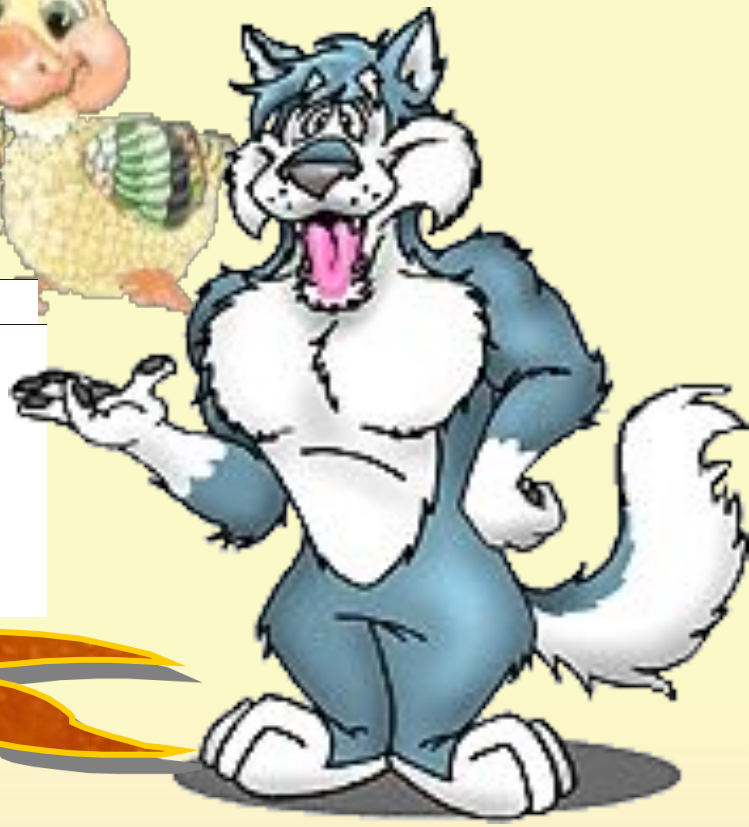

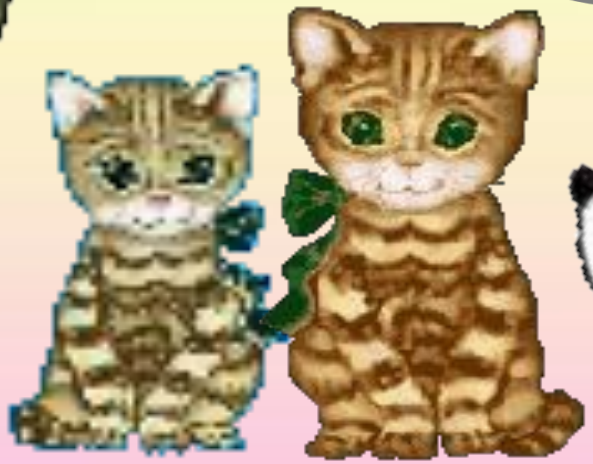

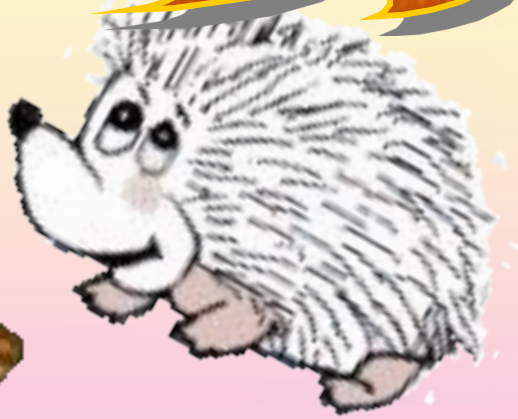

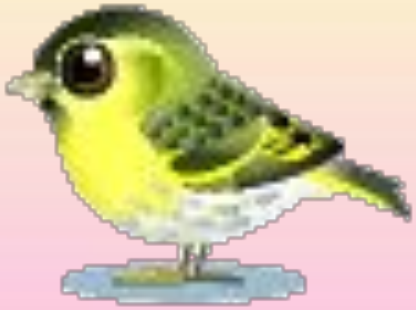

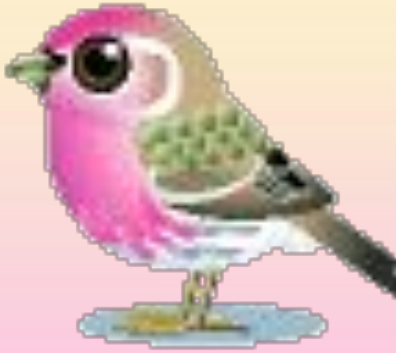

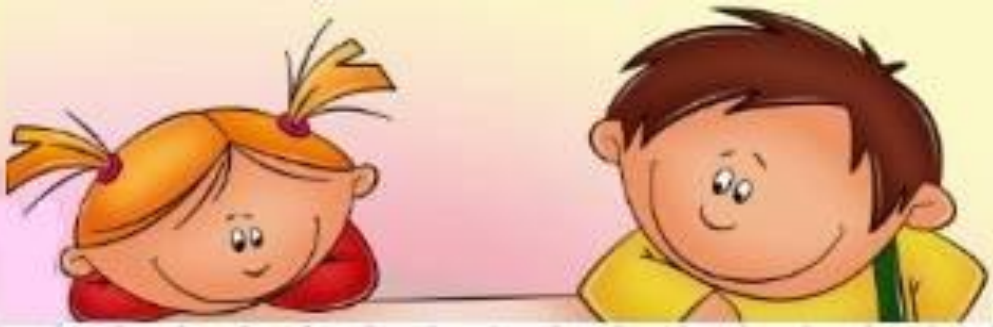

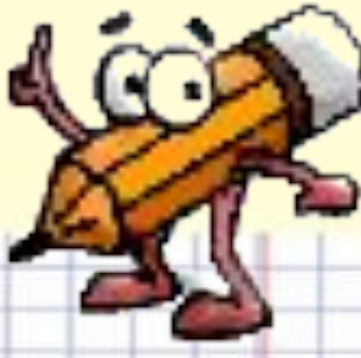

ЦЕЛЬ УРОКА:

Научиться записывать, называть и сравнивать доли.

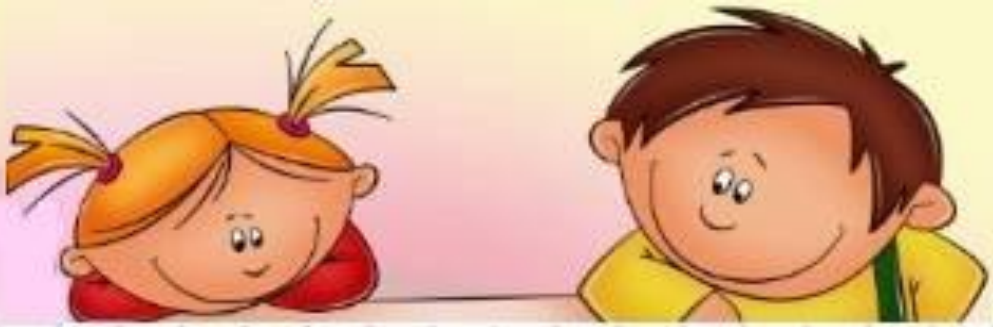

Доля – это одна или несколько равных частей целого

Дробь – это число, обозначающее одну или несколько долей целого или единицы измерения.

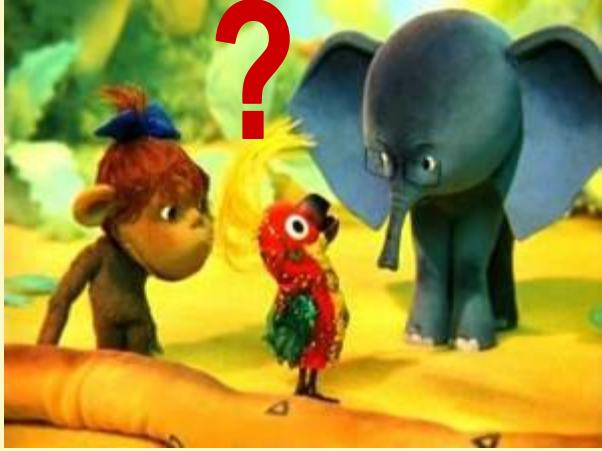

38 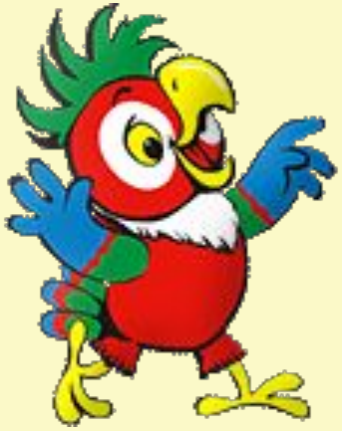 + 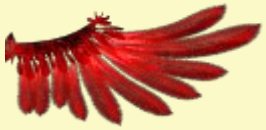

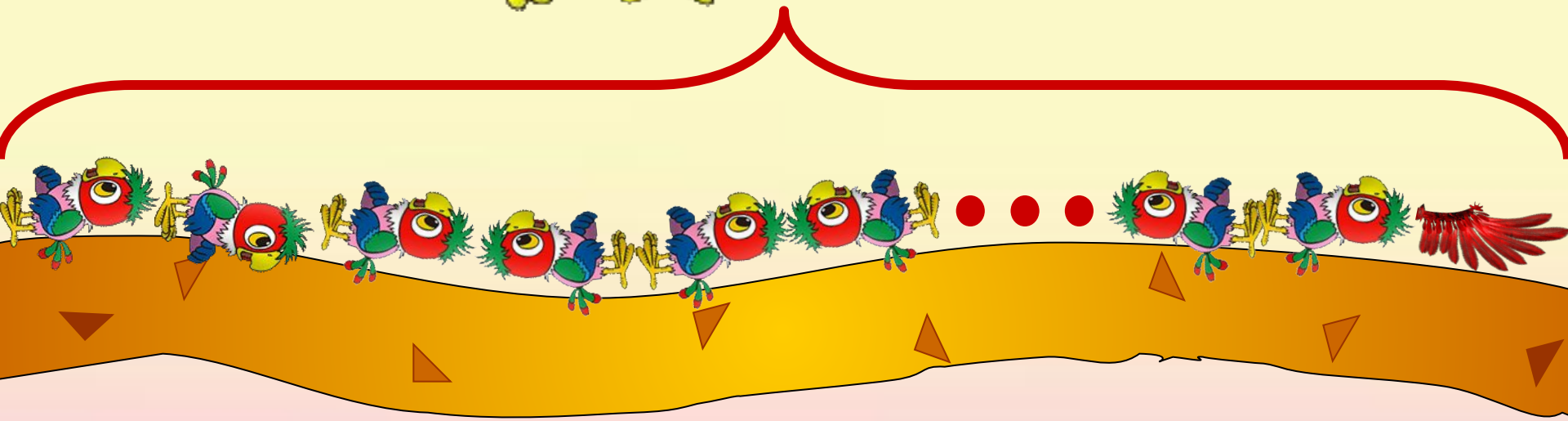

Запись дробей

3		2
4		8

числитель

знаменатель

Чтение дробей

сколько

каких

$$\frac{2}{5}$$

числитель

знаменатель

$$\frac{1}{4} \quad \frac{3}{6} \quad \frac{4}{5} \quad \frac{6}{7} \quad \frac{3}{8} \quad \frac{7}{9} \quad \frac{2}{6} \quad \frac{5}{7}$$

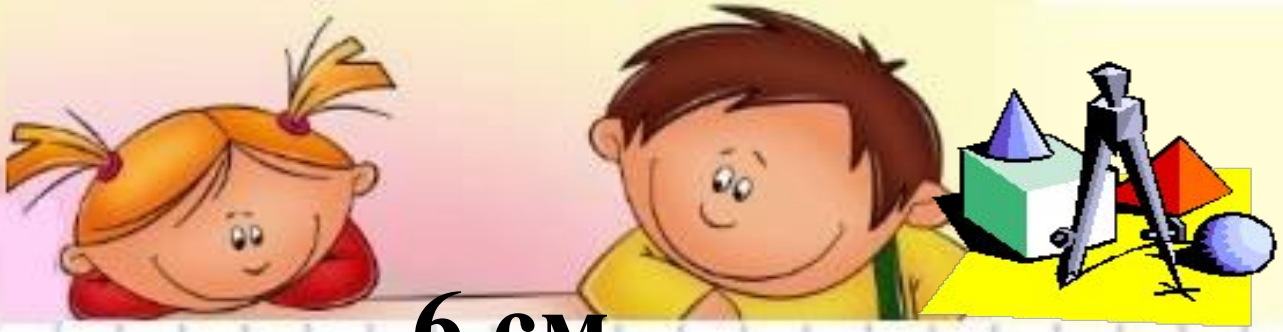

6 см

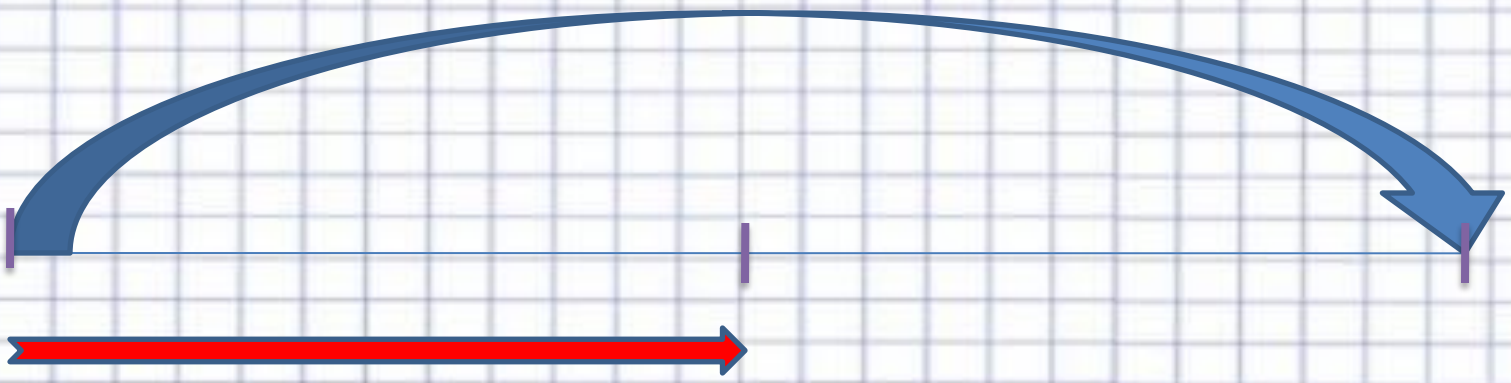

Половина (одна вторая доля) целого записывается так:

$$\frac{1}{2}$$

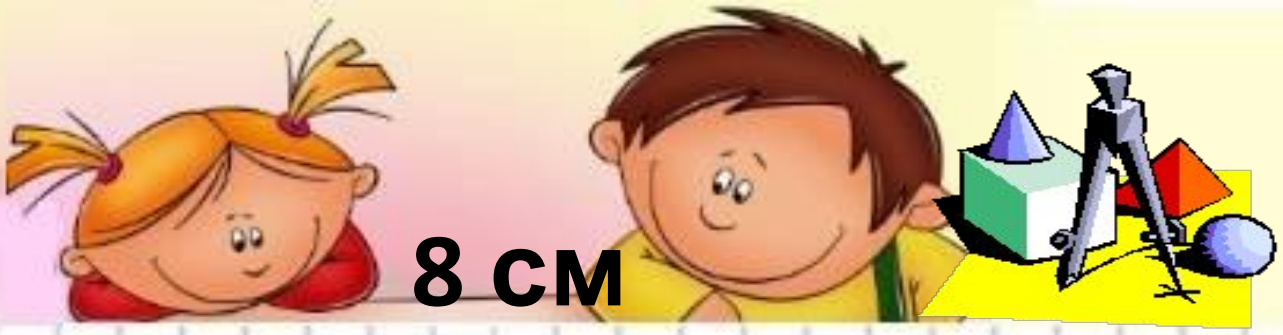

8 см

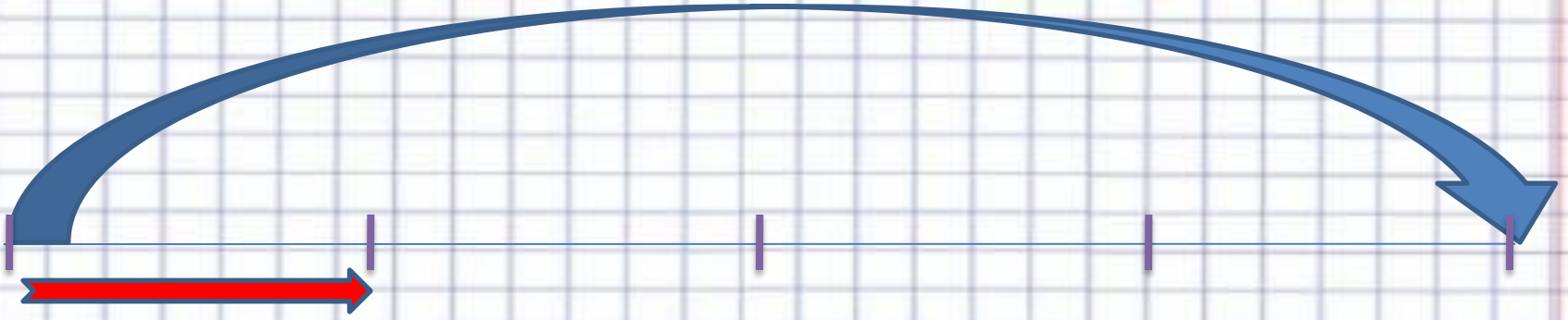

Четверть (одна четвёртая доля) целого записывается так:

$$\frac{1}{4}$$

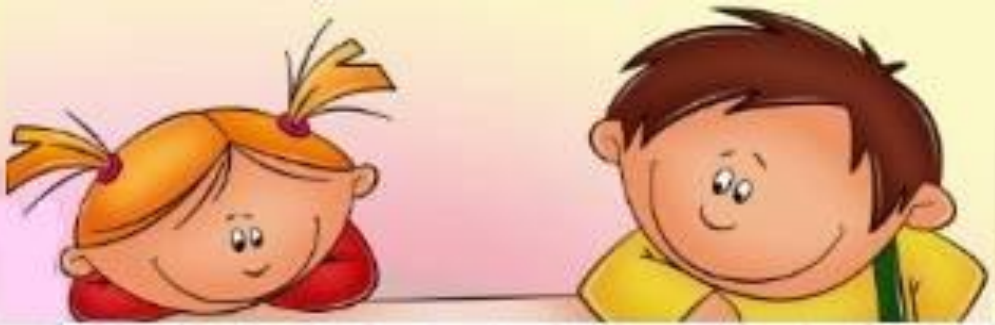

$\frac{1}{5}$	1 часть из 5		

числитель

знаменатель

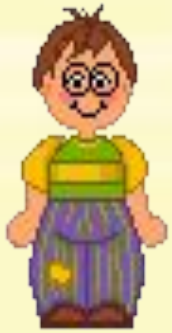

$\frac{1}{6}$

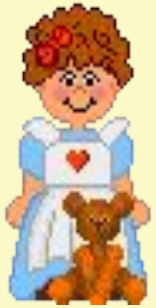

$\frac{1}{6}$

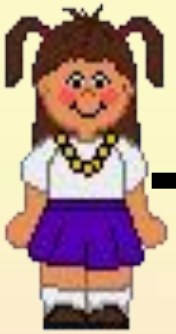

$\frac{1}{6}$

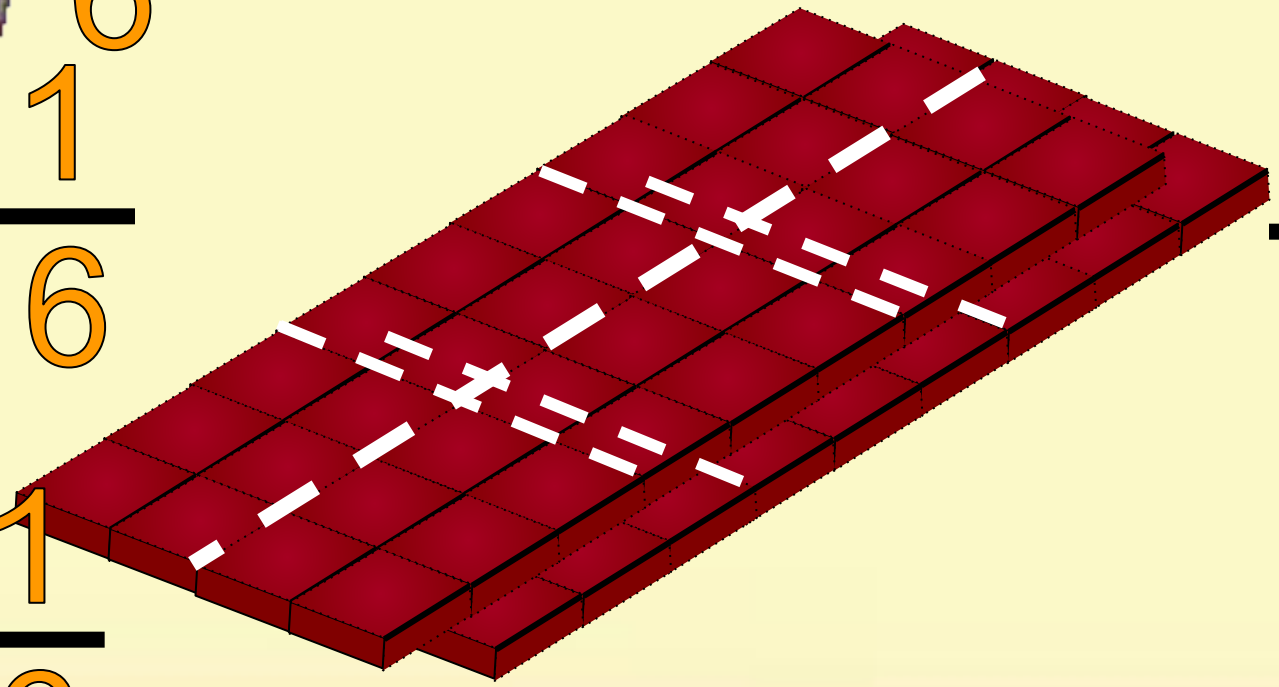

$\frac{1}{3}$

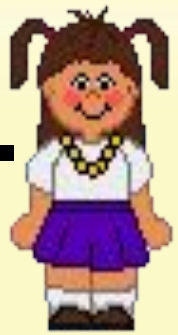

$\frac{1}{3}$

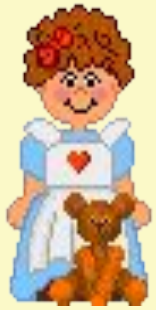

$\frac{1}{3}$

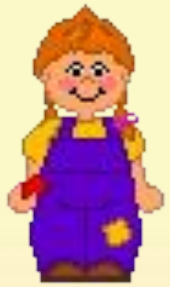

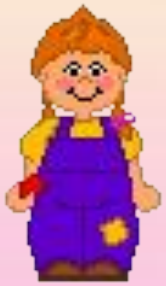

$\frac{1}{6}$

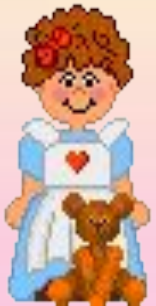

$\frac{1}{6}$

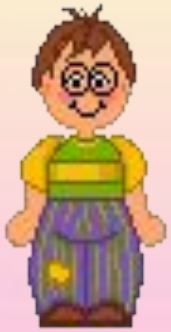

$\frac{1}{6}$

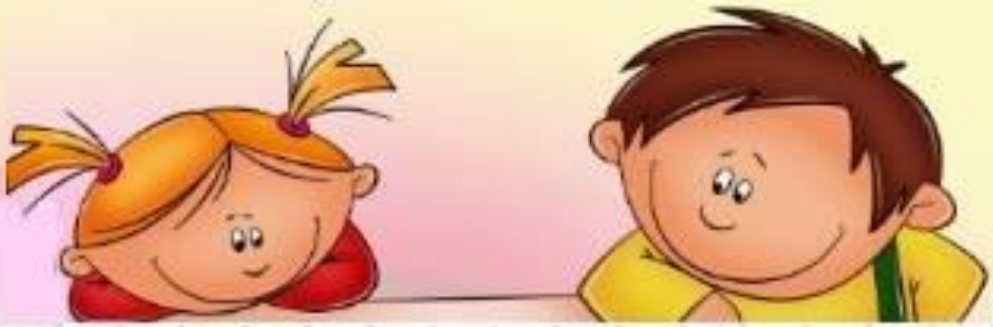

Вывод

Чем больше частей, тем меньше доля

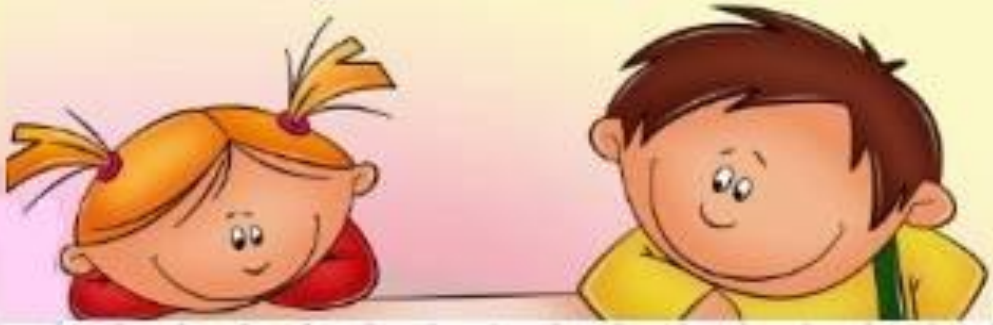

Какая доля фигуры закрашена?

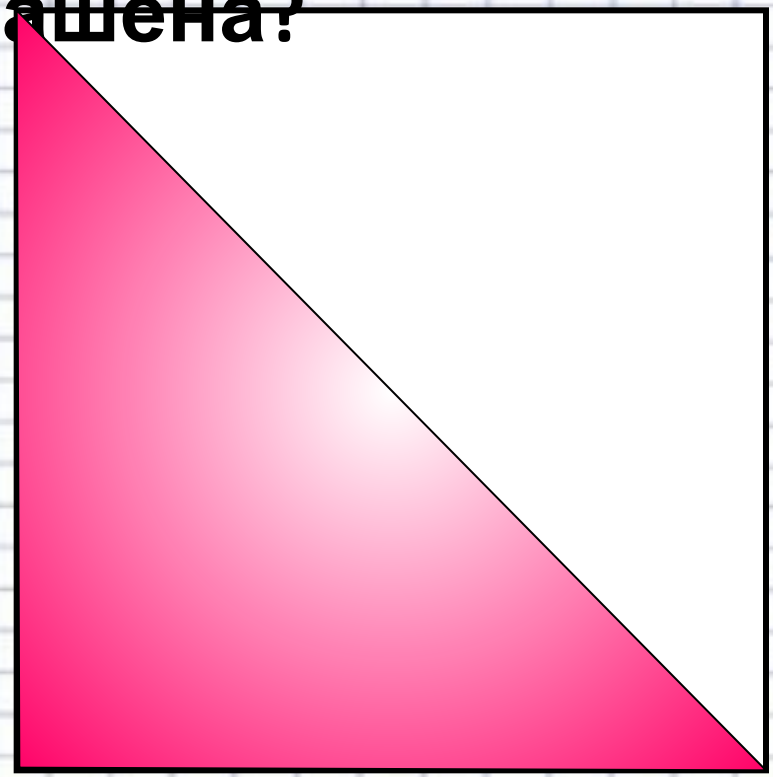

$\frac{1}{2}$

$\frac{1}{3}$

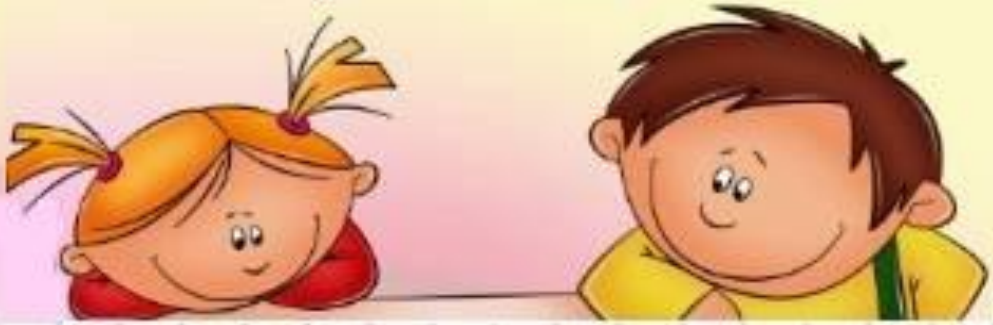

Какая доля фигуры закрашена?

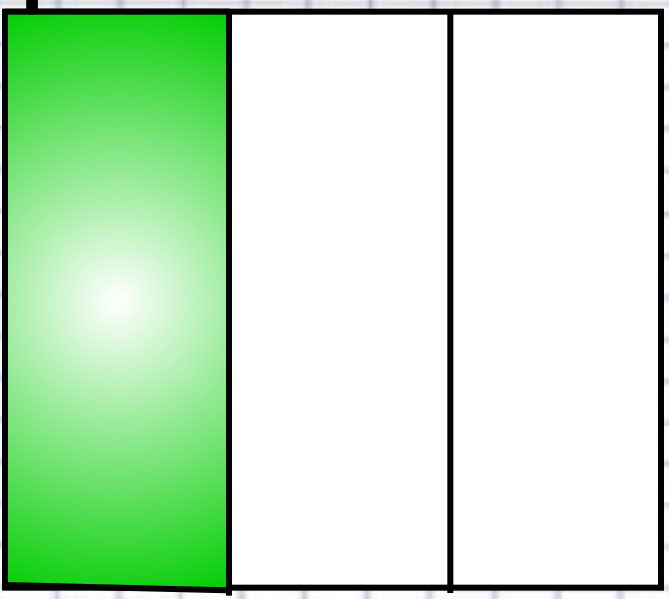

$\frac{1}{3}$

$\frac{1}{2}$

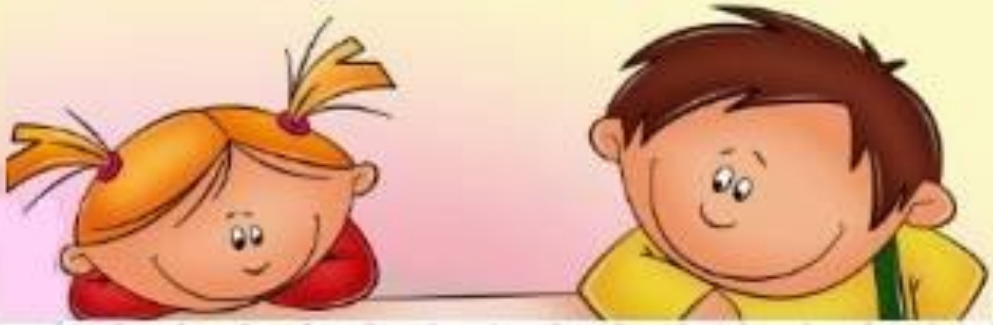

Какая доля фигуры закрашена?

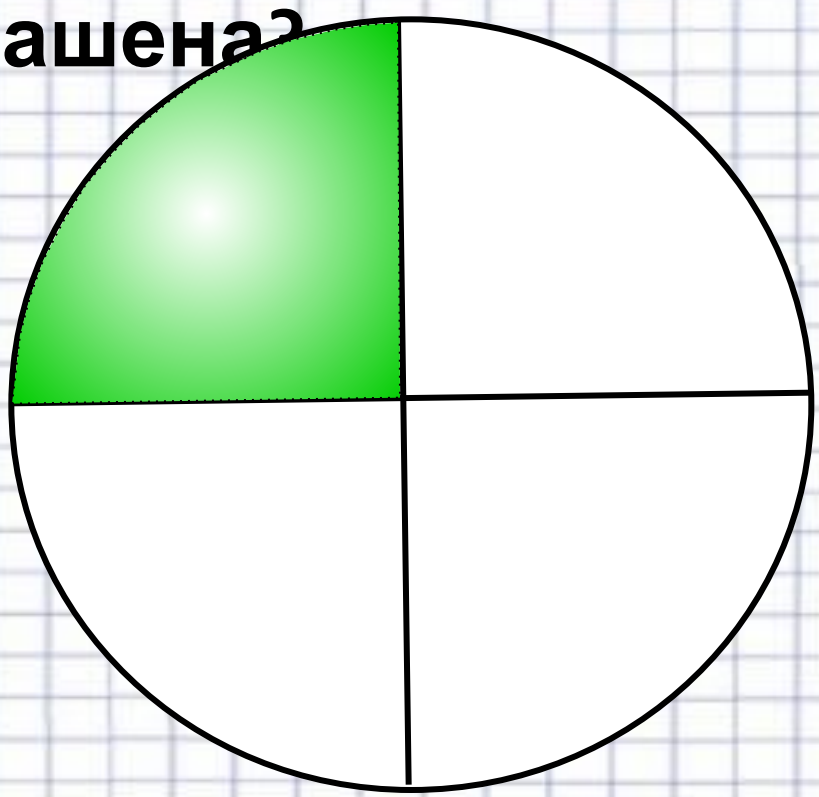

$\frac{1}{3}$

$\frac{1}{4}$

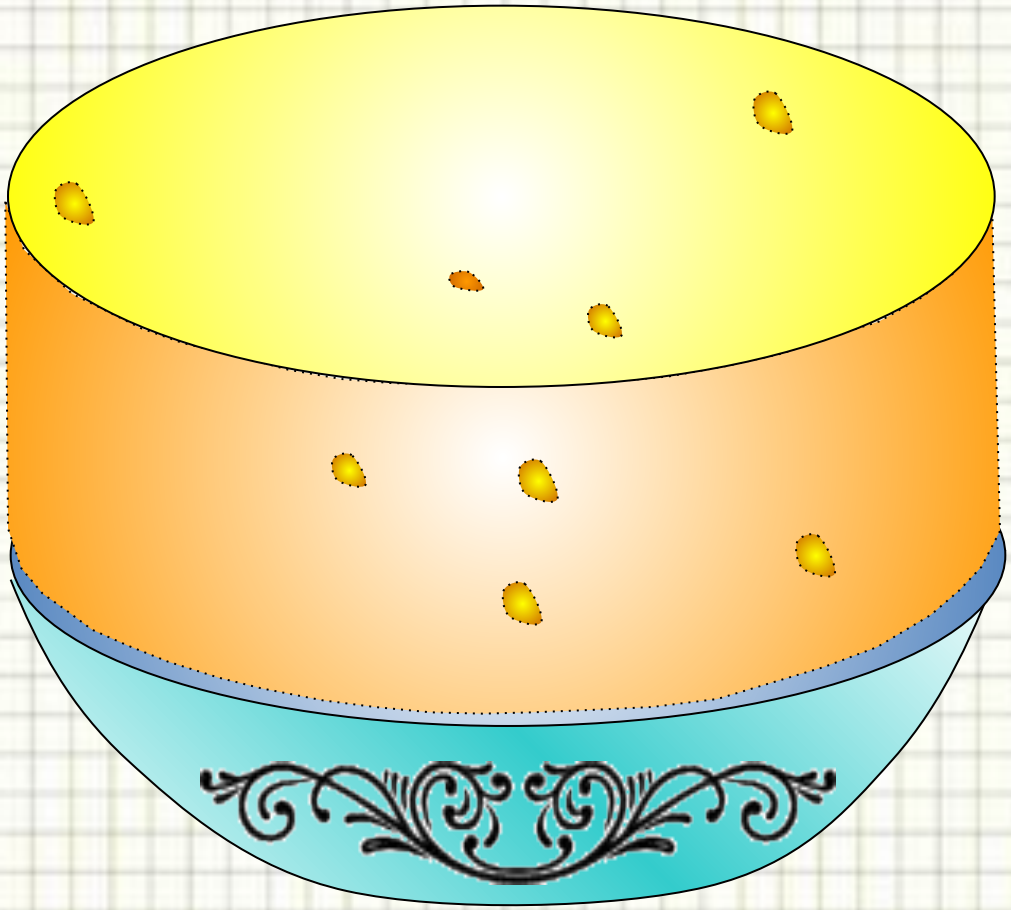

Как разрезать головку сыра на 8 равных долей, сделав только три разреза?

Решение

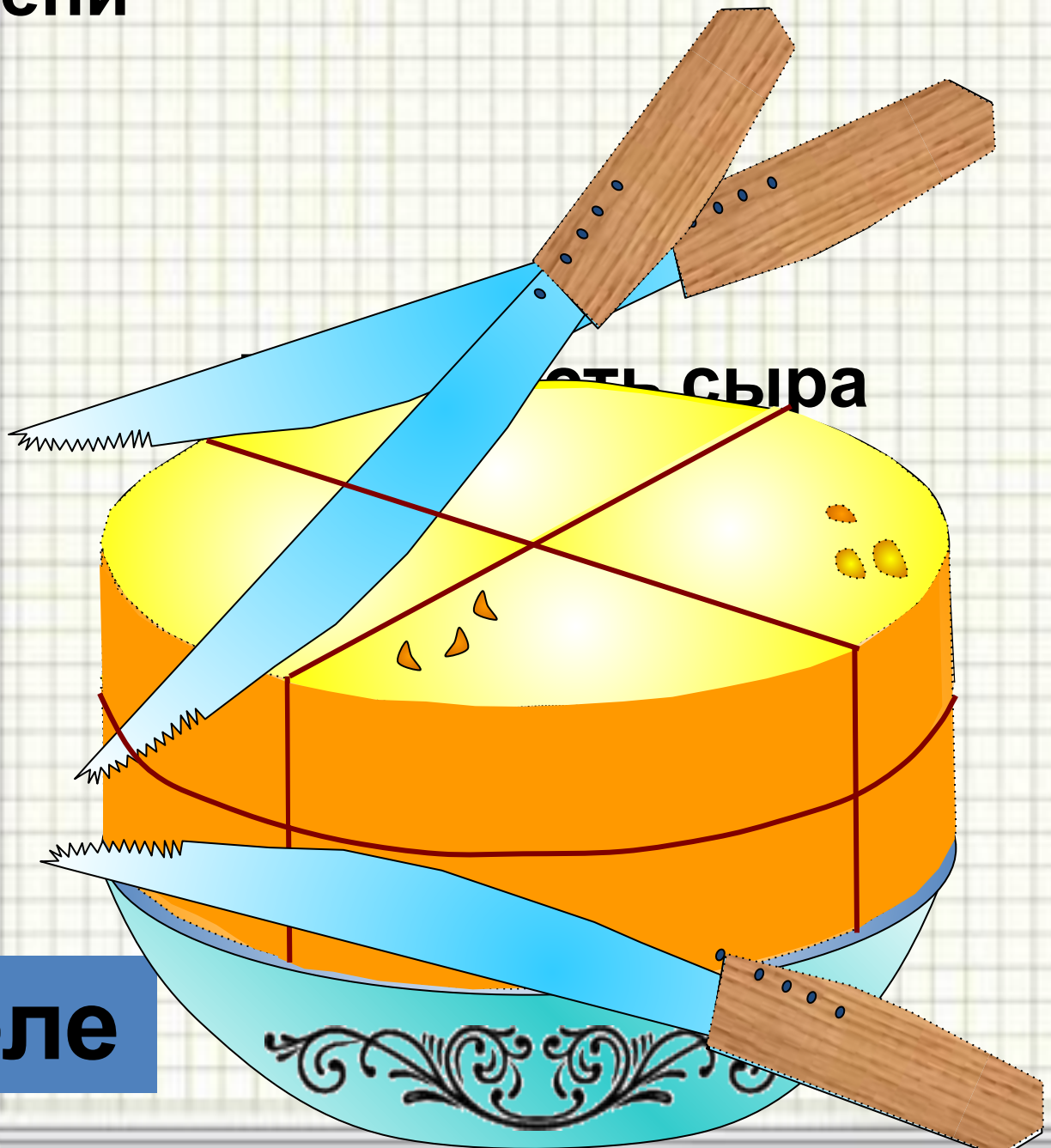

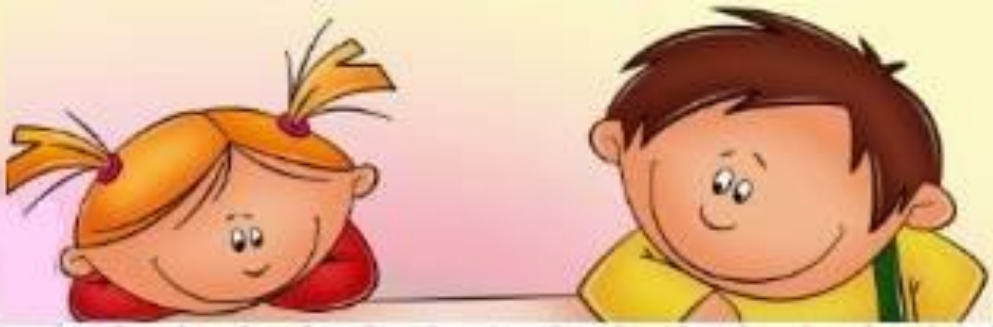

8 доле
й

СПАСИБО ЗА УРОК