Математика

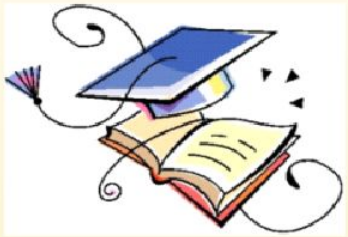

Никто не знает так много - как все мы вместе!

От пристани отошло 4 лодки. В каждой лодке по 5 человек. Сколько человек на лодках?

В классе x мальчиков и y девочек. Всех детей выстроили парами. Сколько пар получилось?

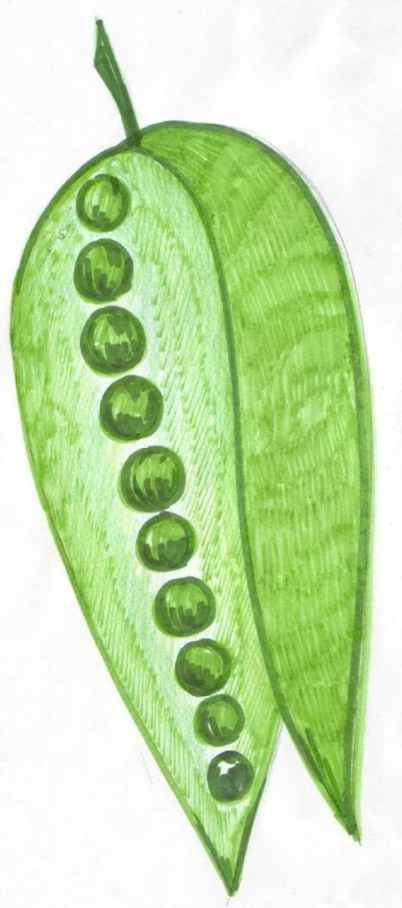
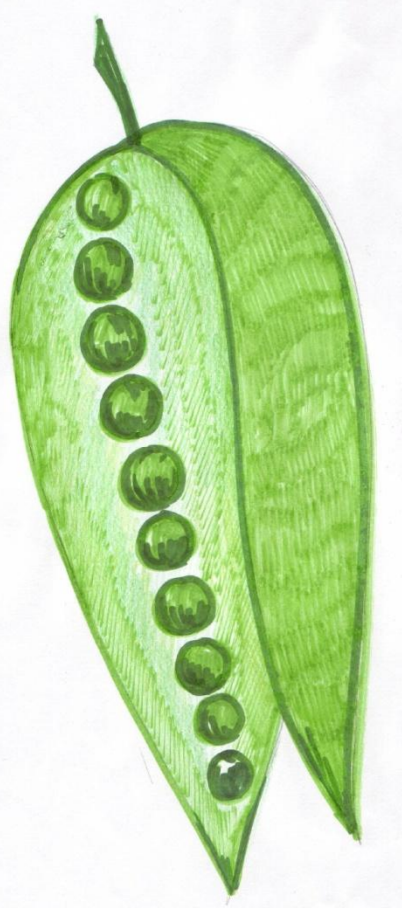
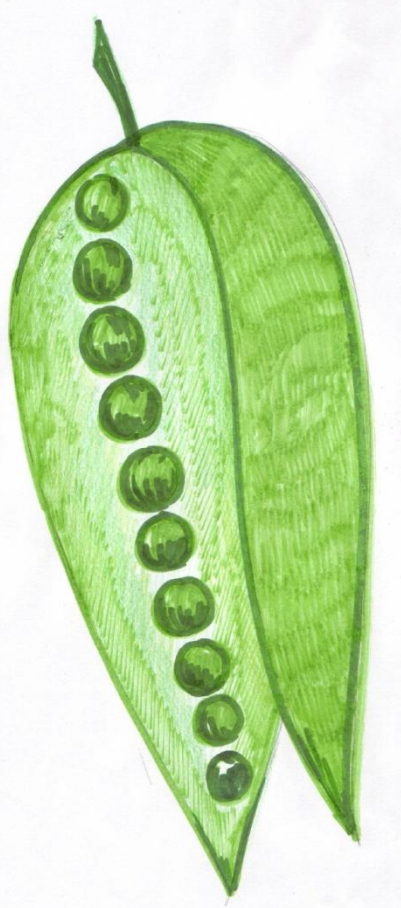

Сколько горошин в 3 таких стручках?

30см=?дм

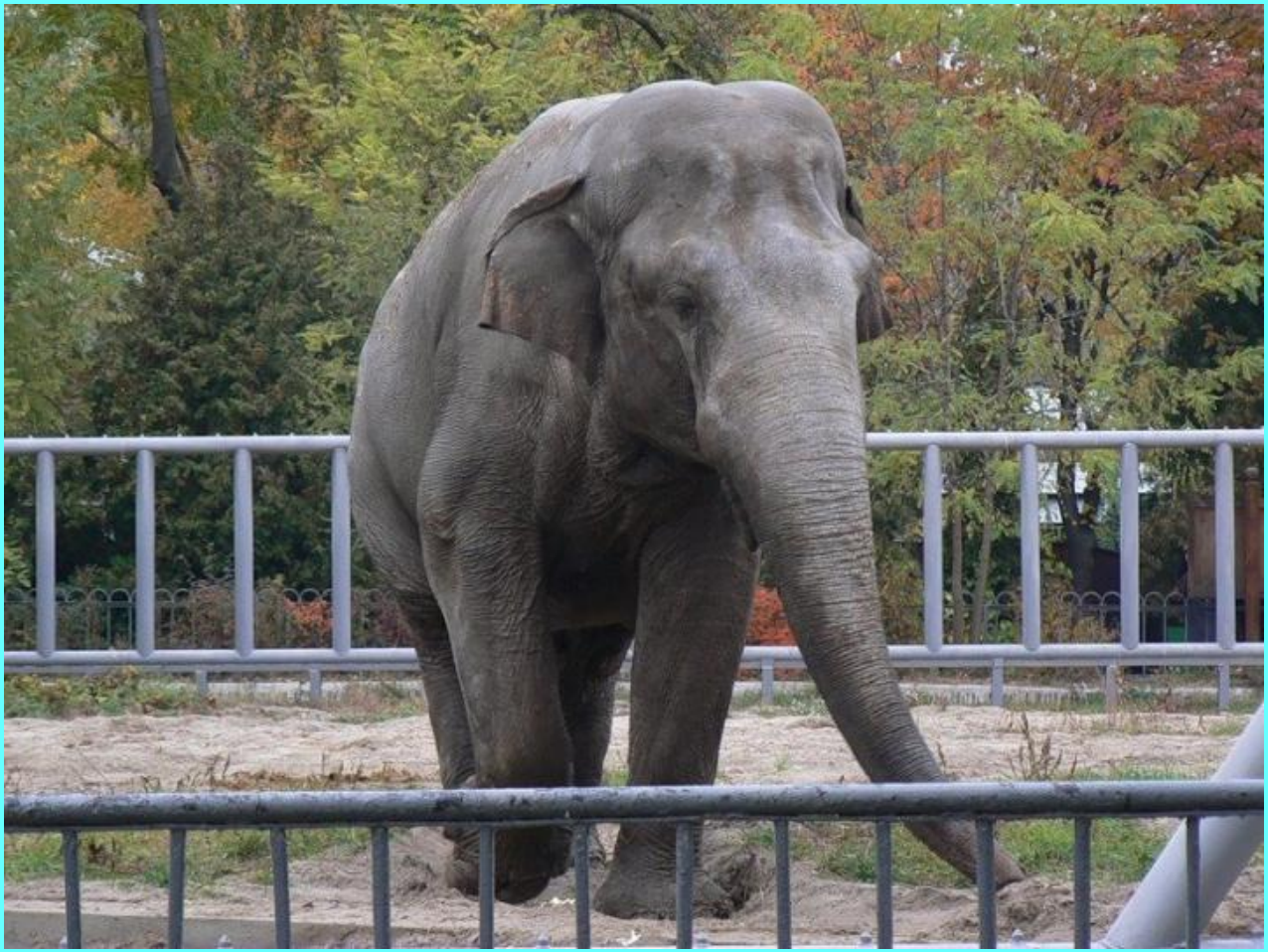

100см=?см через 5лет

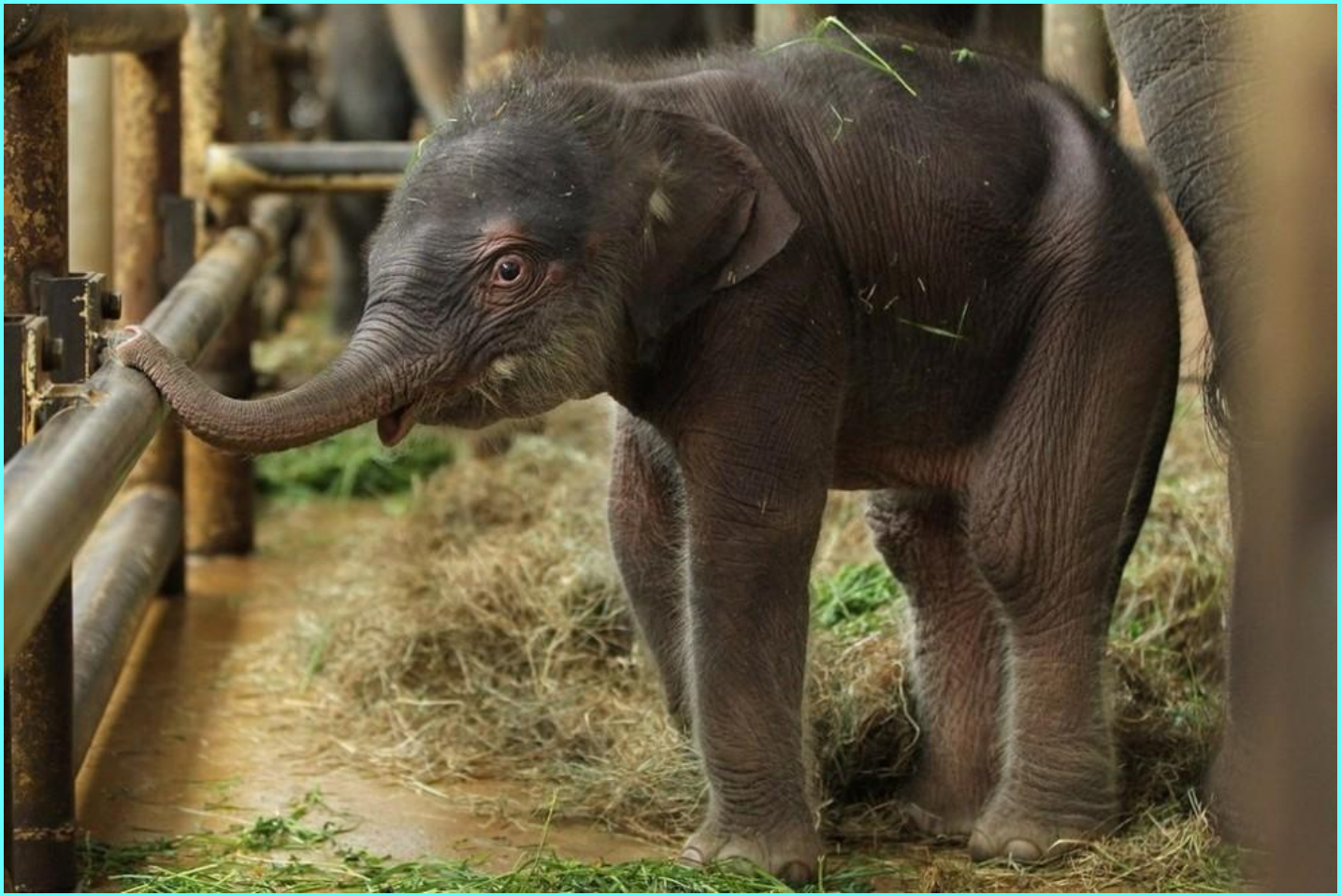

60лет

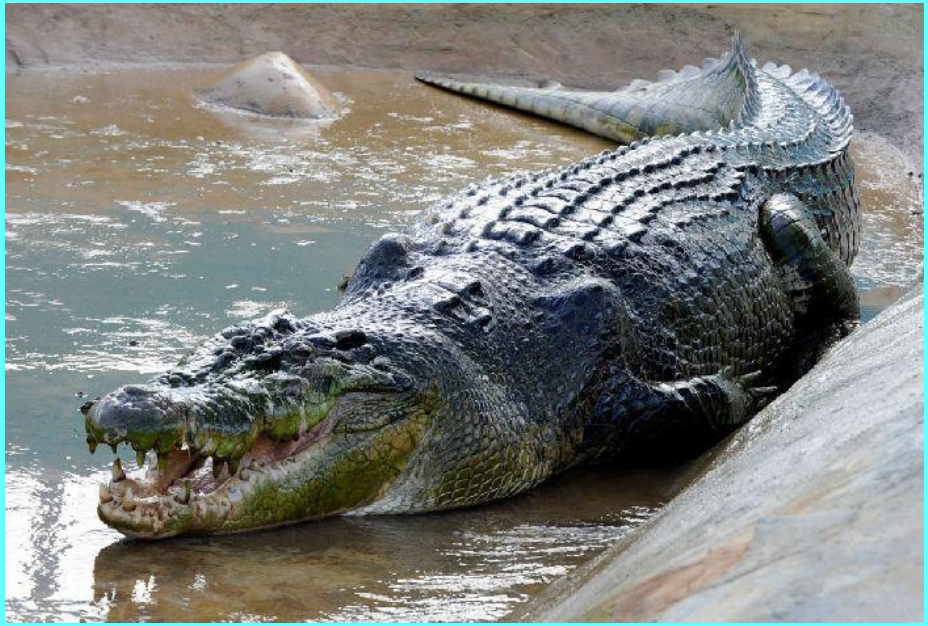

10лет

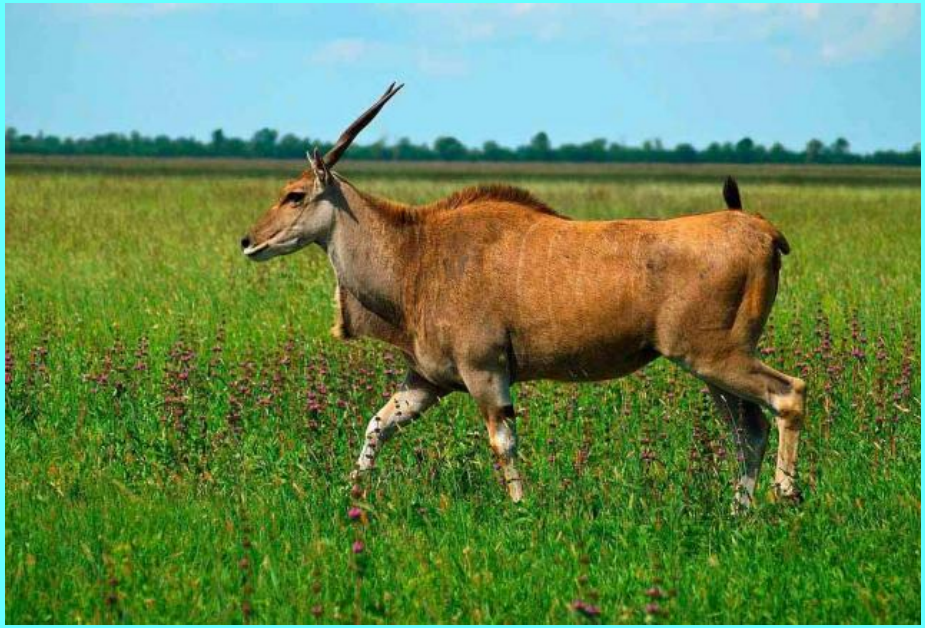

6м

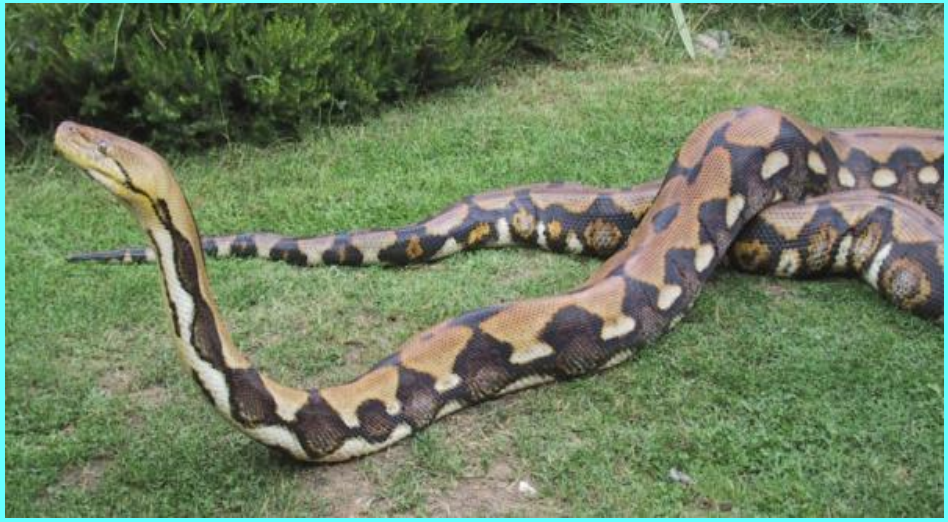

3м

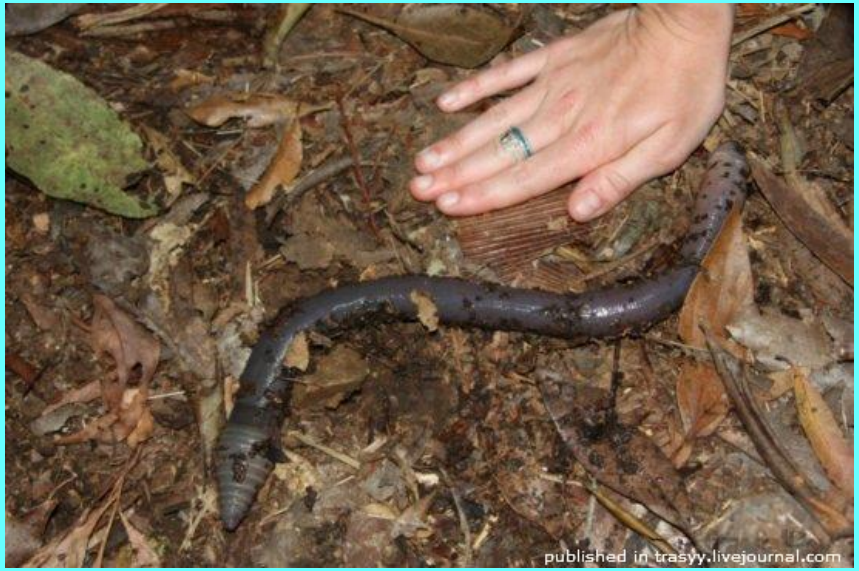

1-10 мышей. А 3 =?

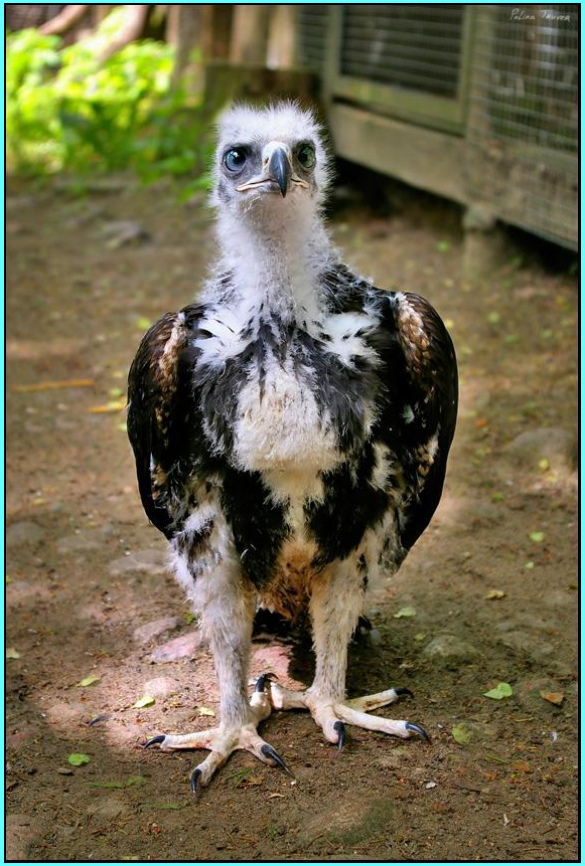

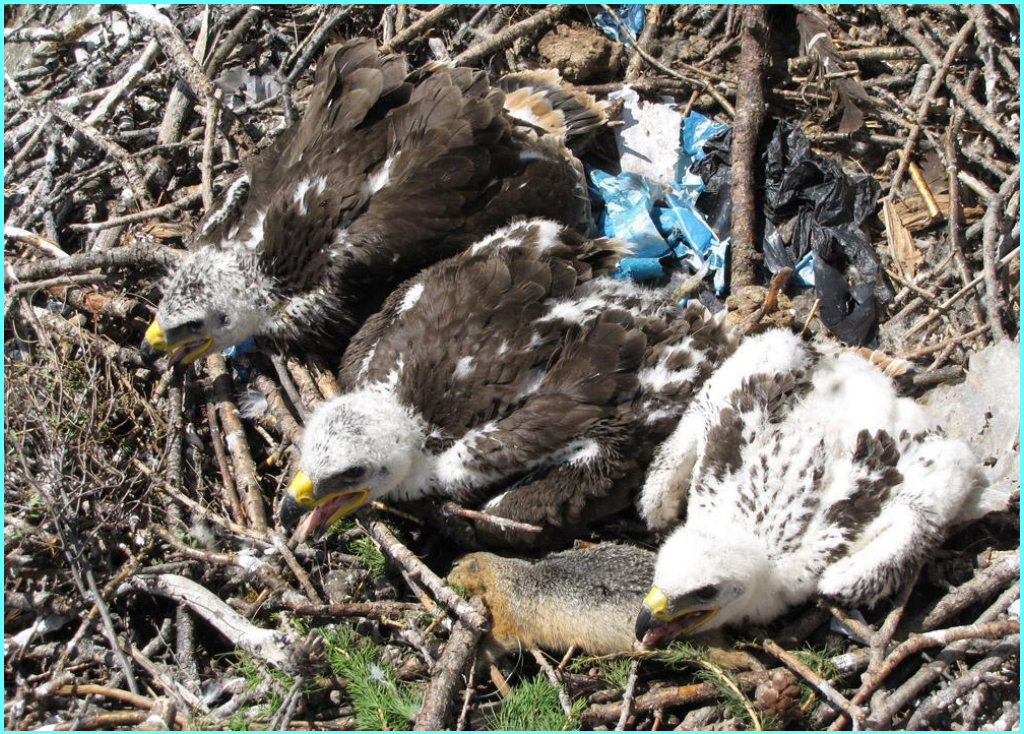

10см в 11 раз больше

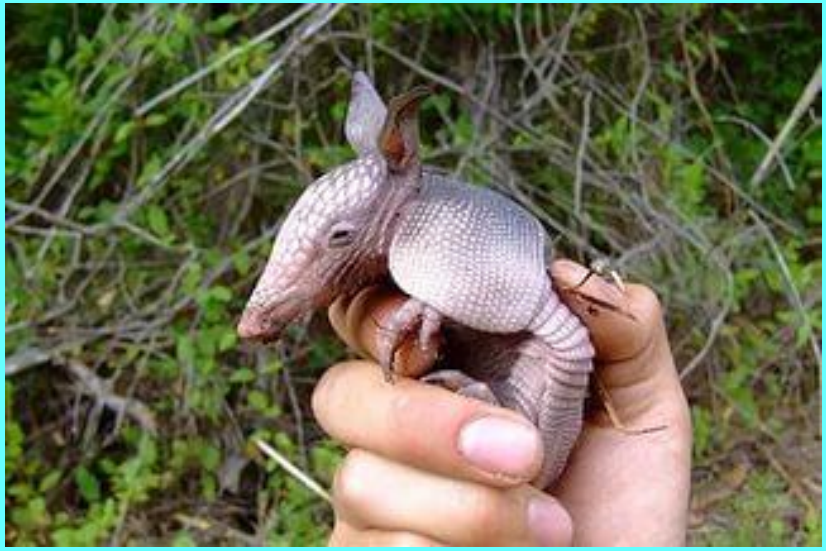

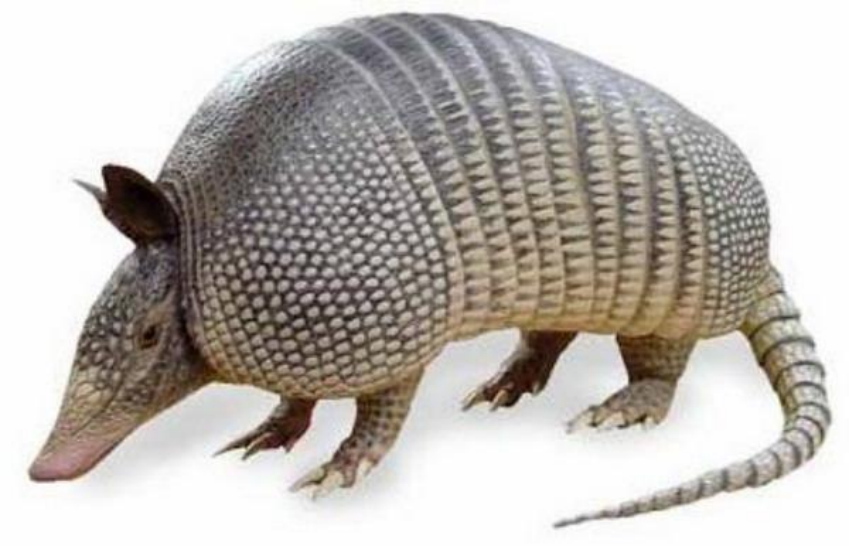

7м 10крокодилов=?м

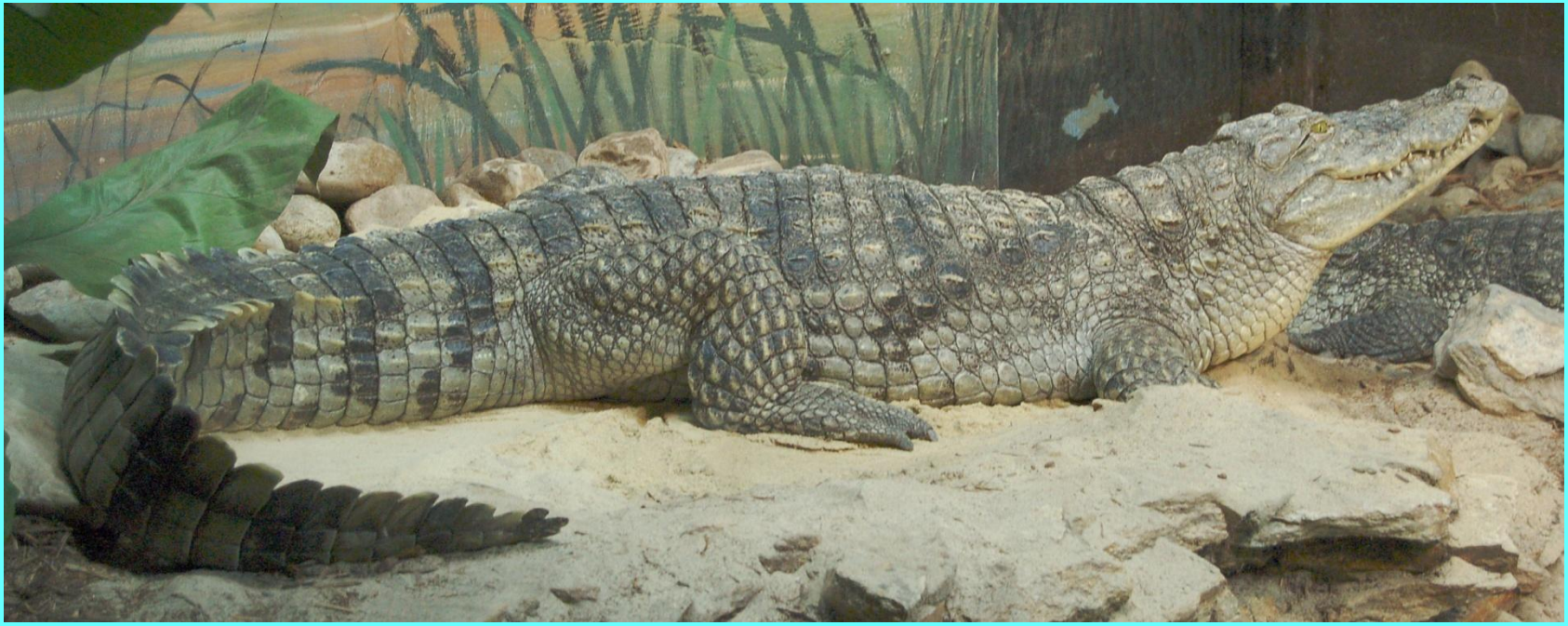

Тема урока

Умножение и деление на **10** и на **100**

Чтобы умножить число на 10, можно к этому числу приписать справа ноль.

При делении круглого числа на 10, у делимого надо отбросить один ноль.

Записать математическими выражениями

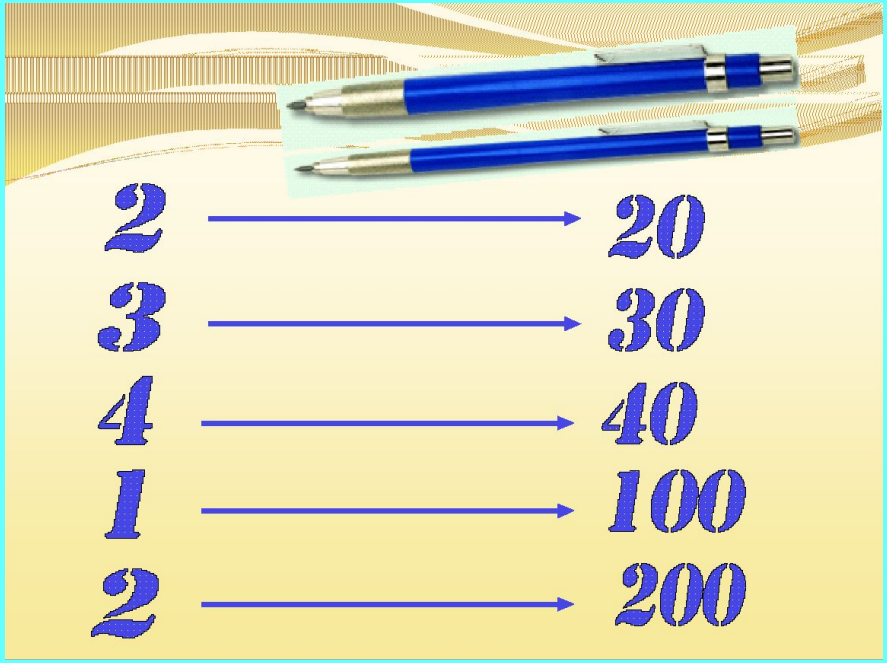

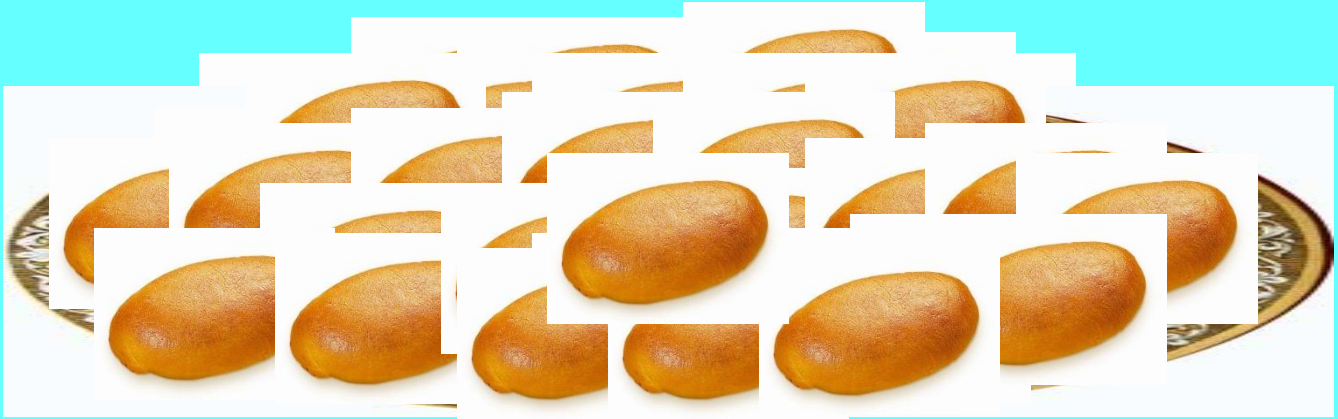

40

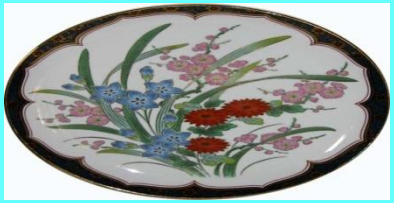

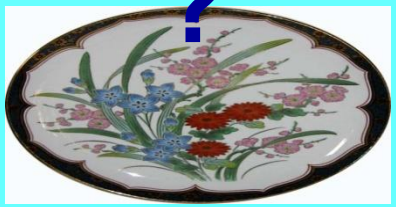

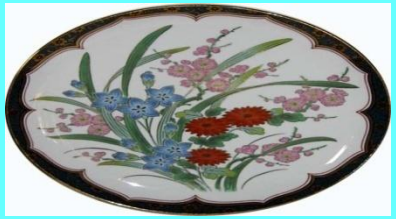

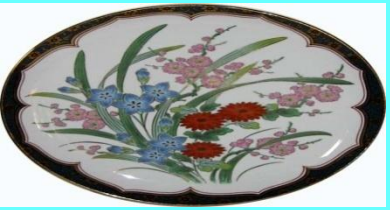

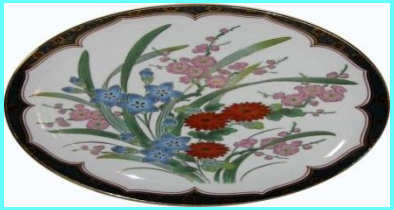

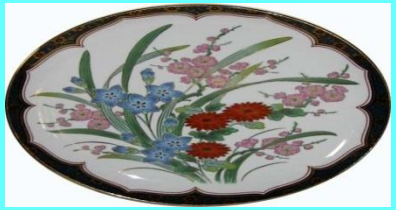

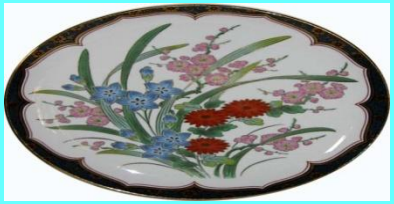

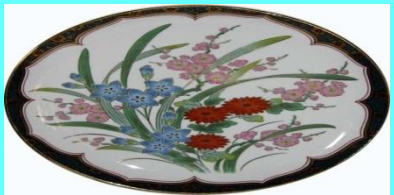

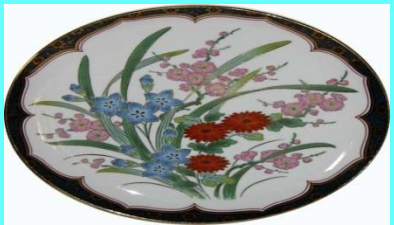

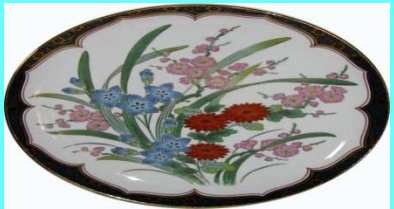

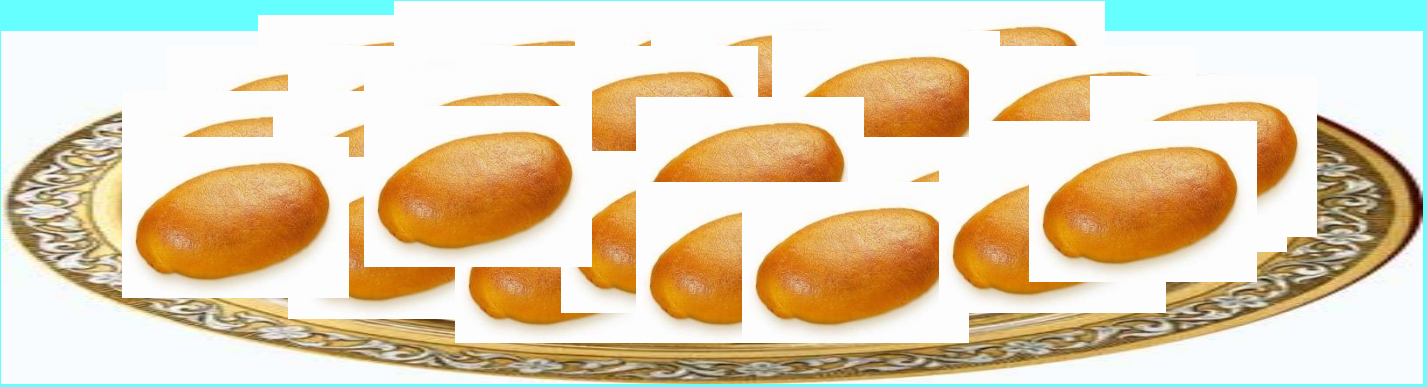

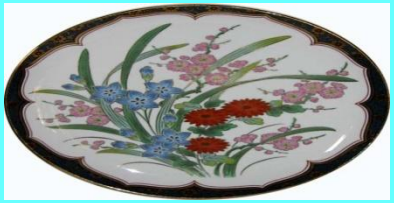

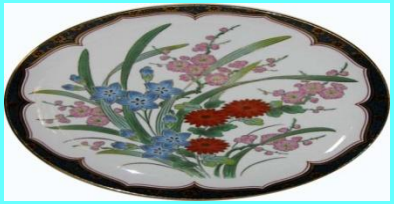

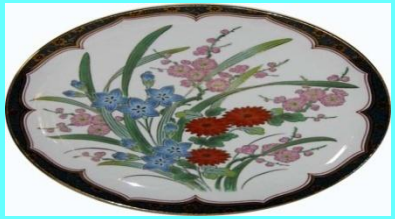

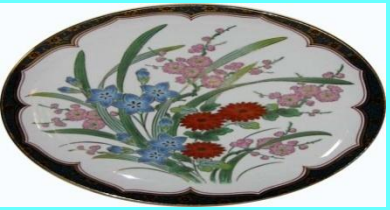

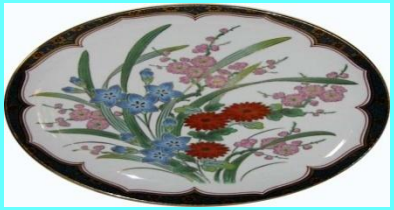

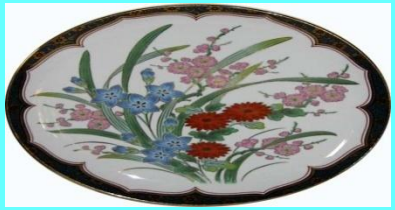

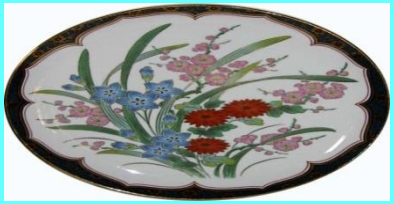

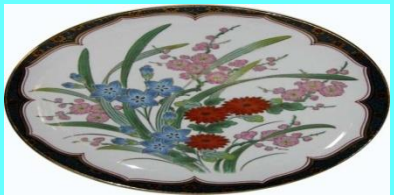

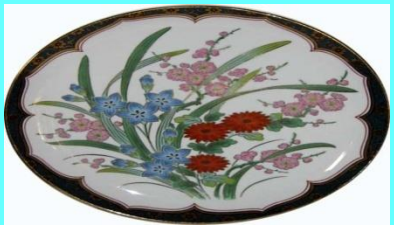

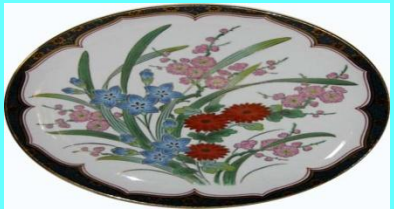

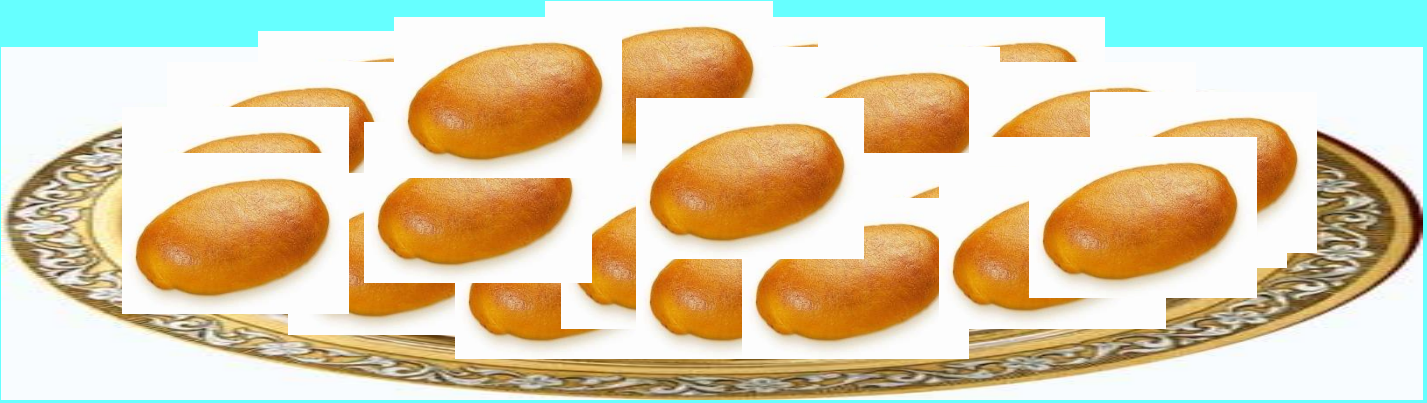

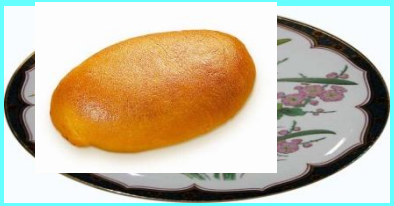

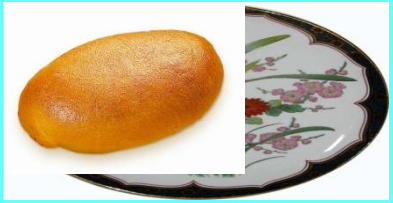

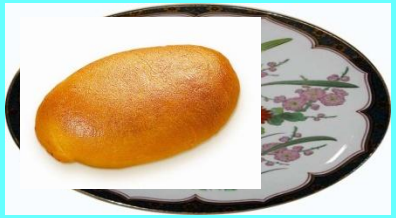

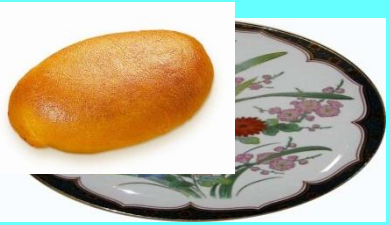

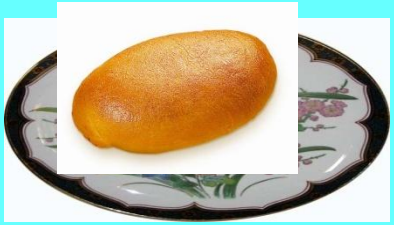

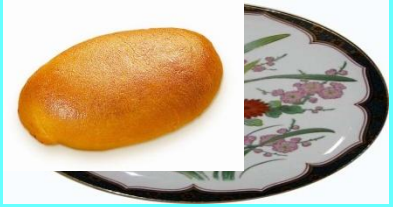

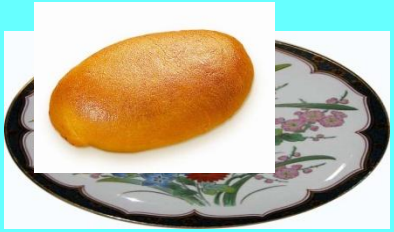

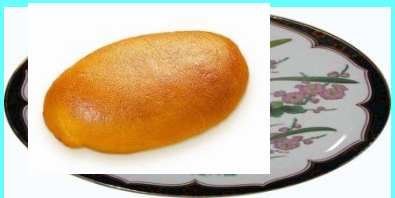

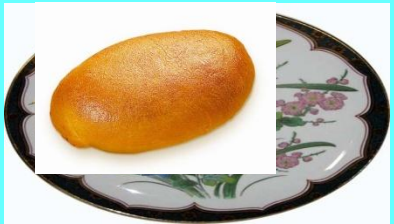

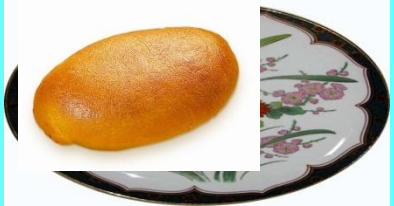

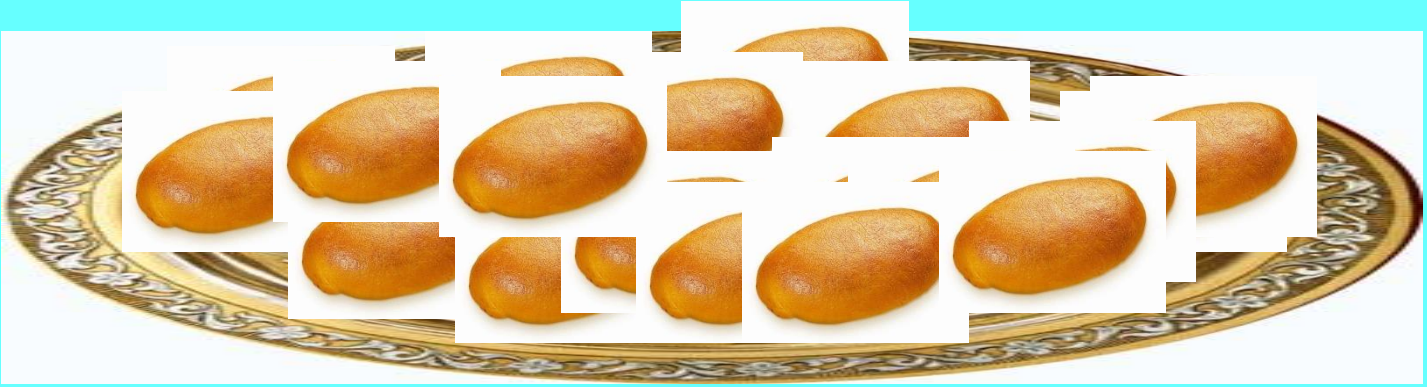

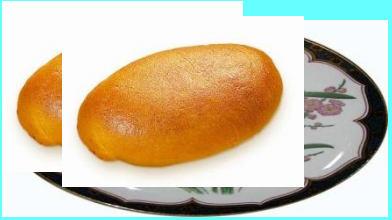

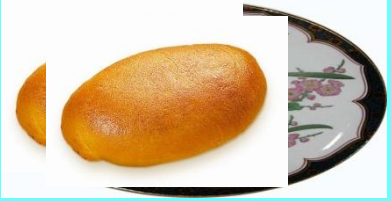

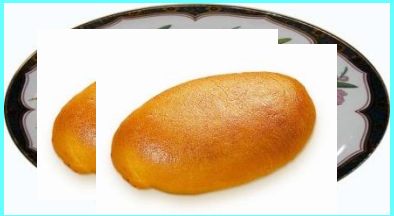

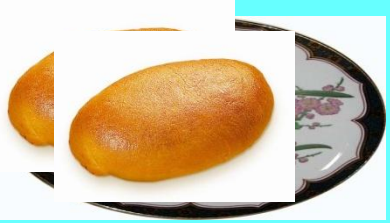

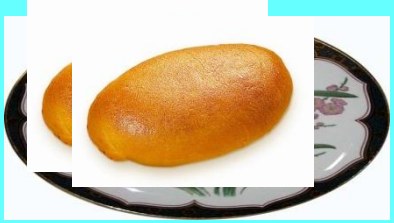

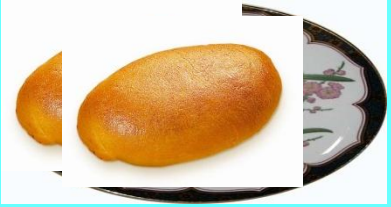

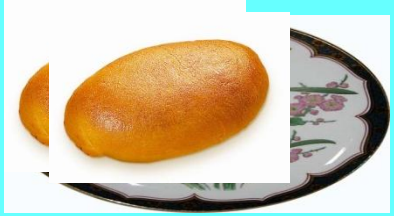

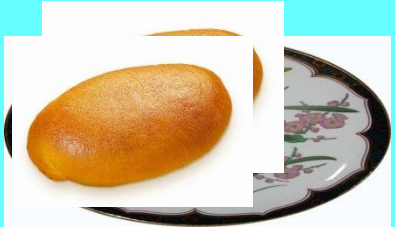

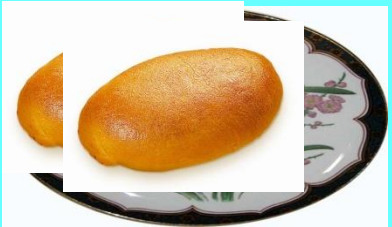

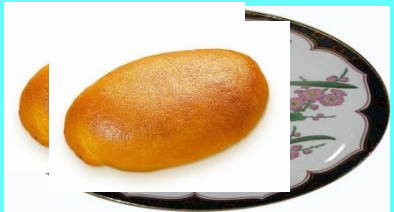

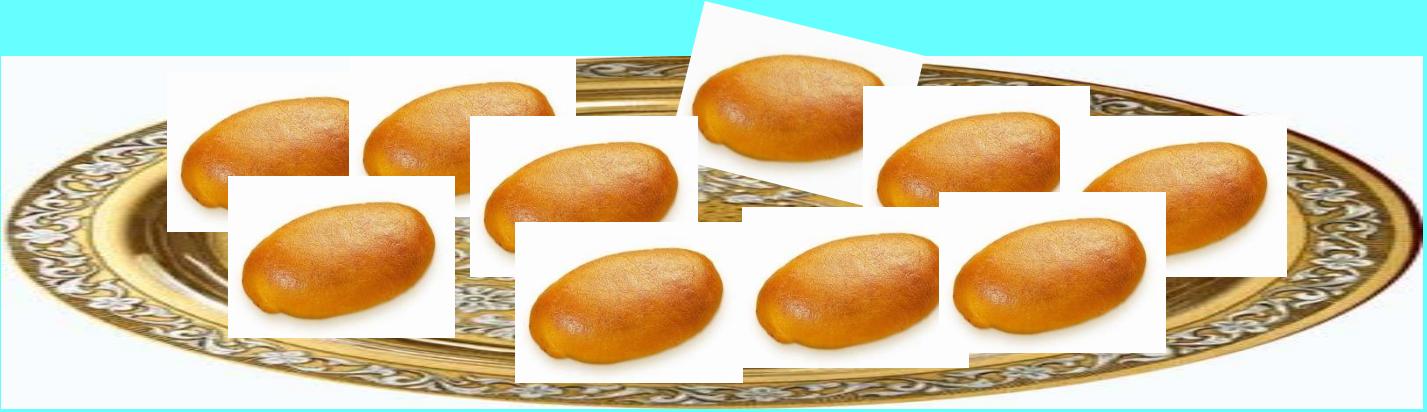

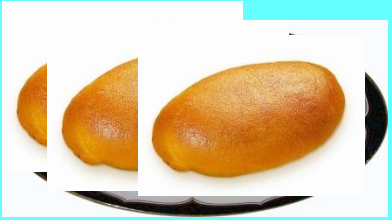

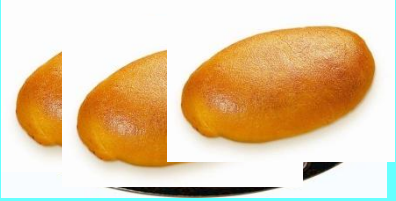

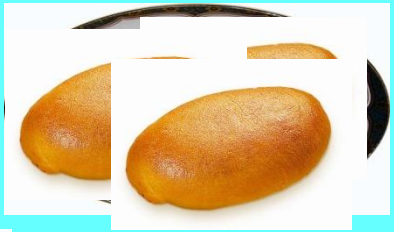

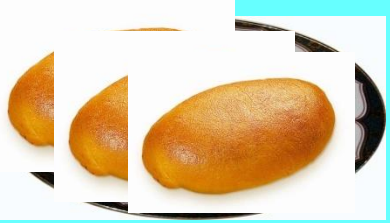

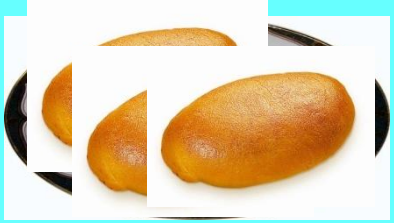

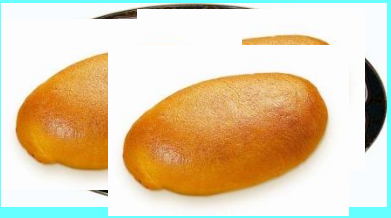

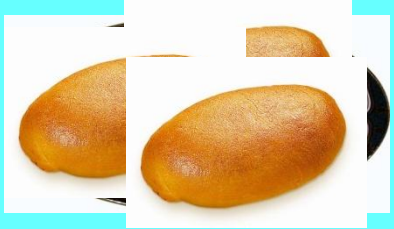

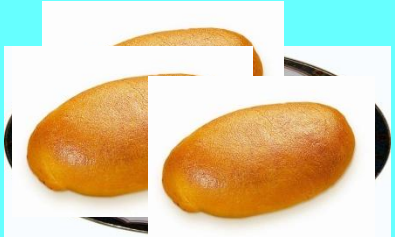

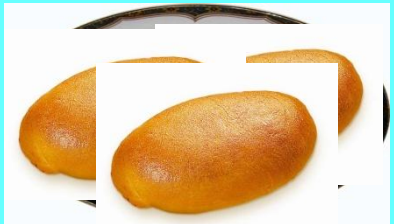

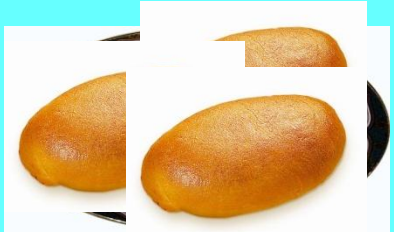

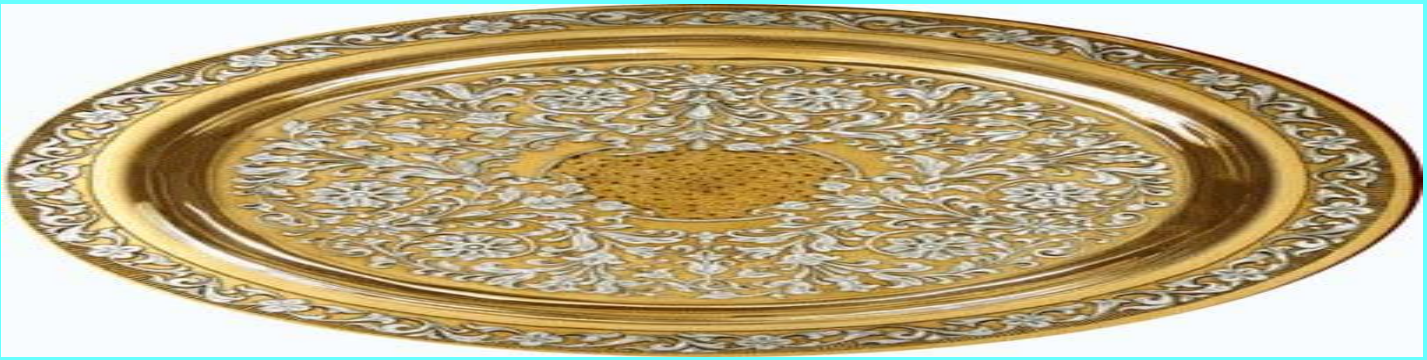

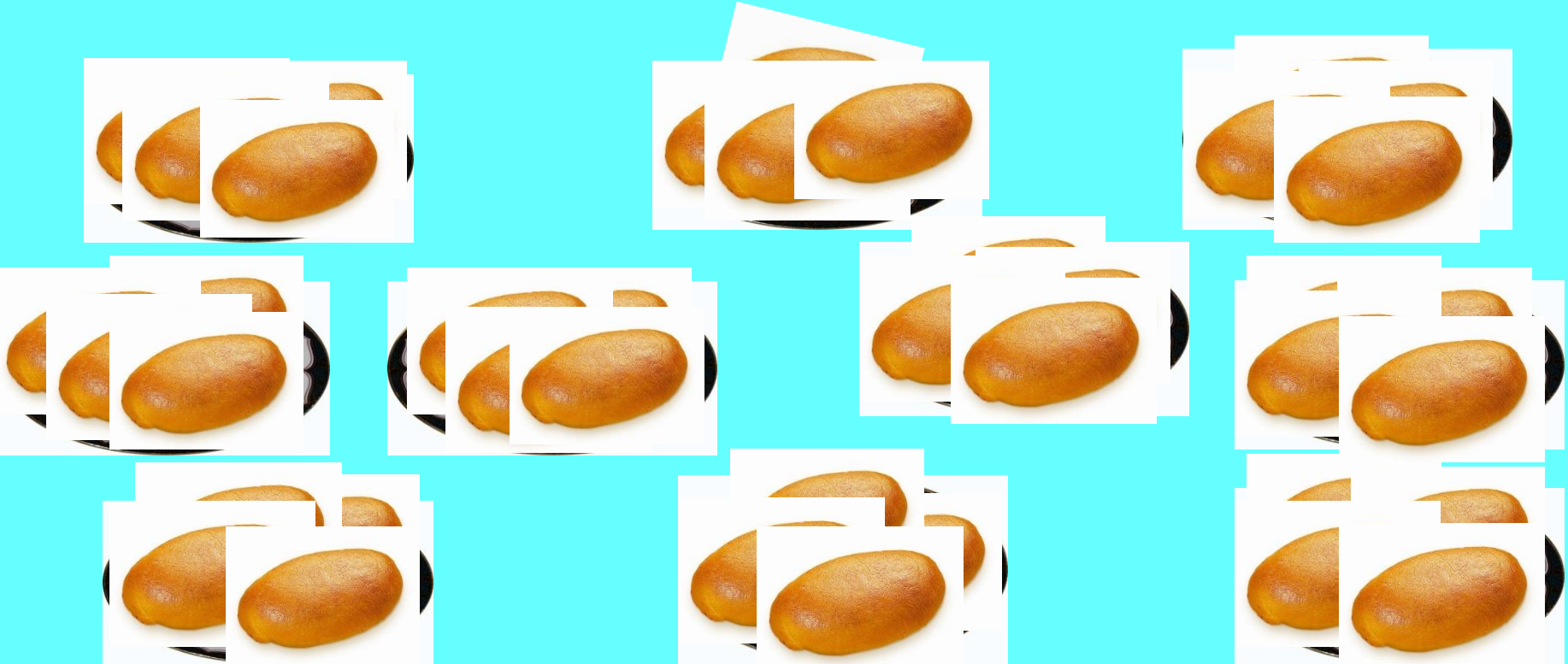

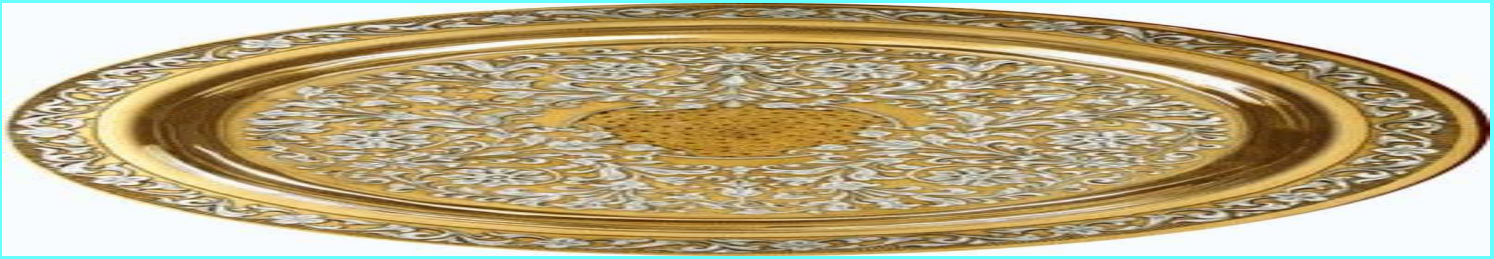

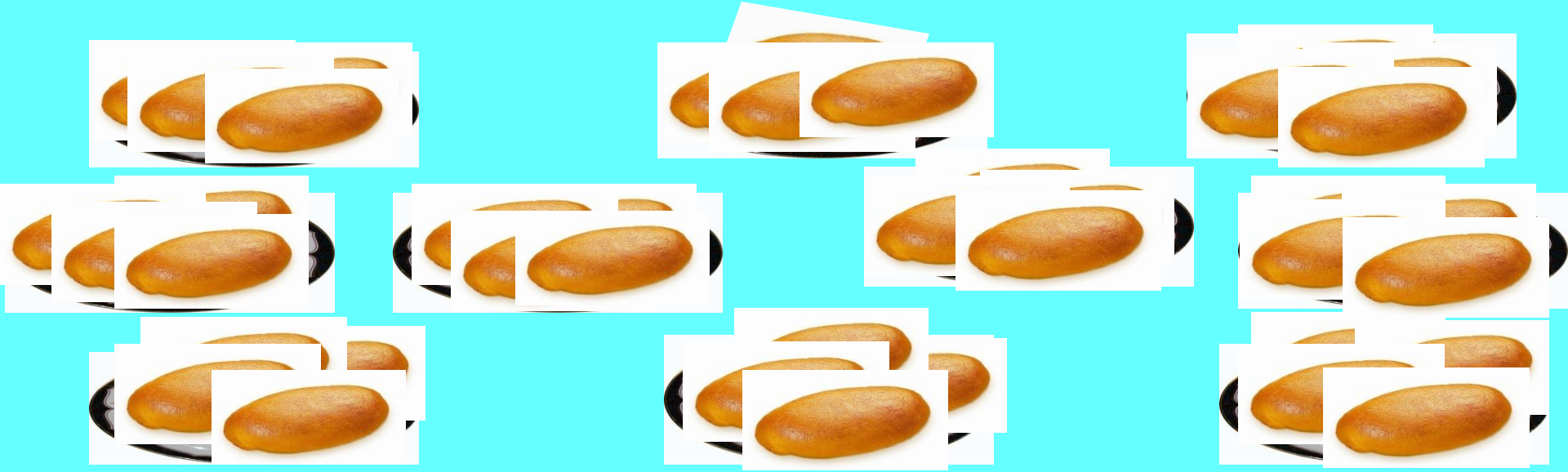

?

40 : 10 = 4 (п.)

Ответ: 4 пирожка.

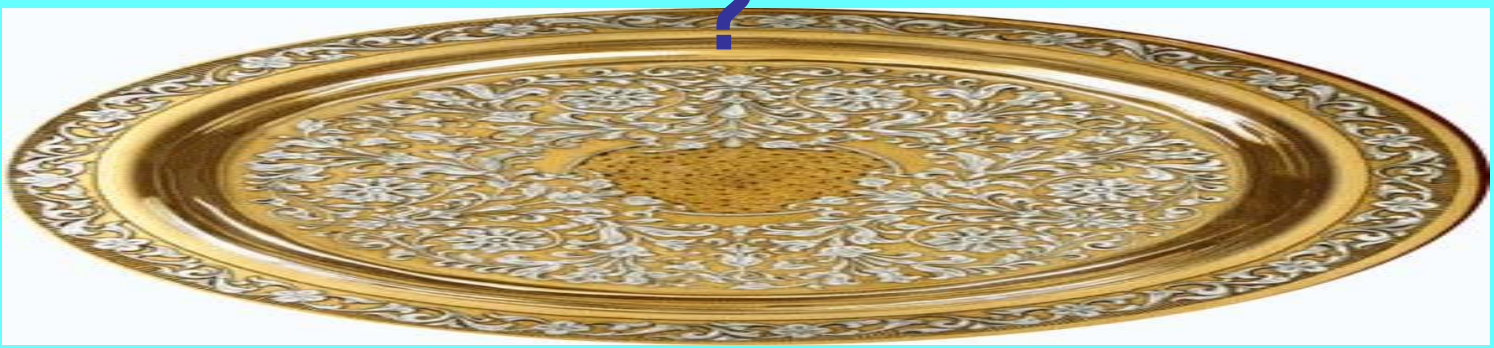

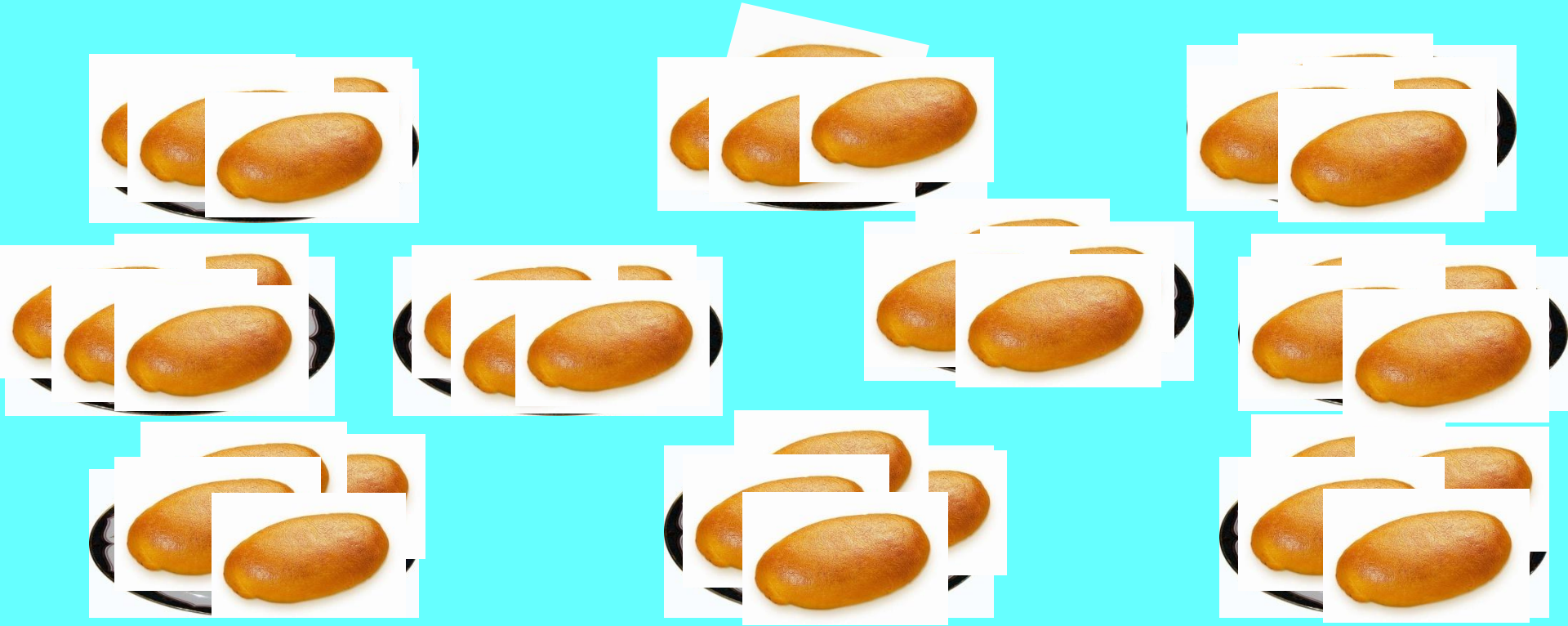

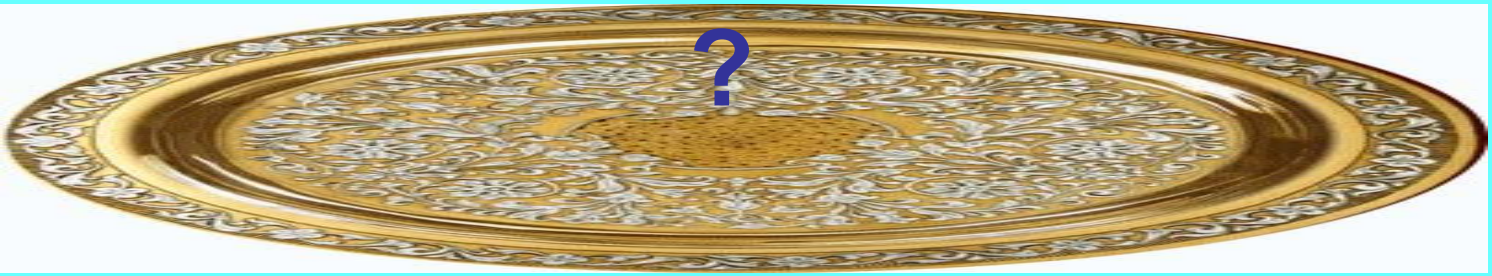

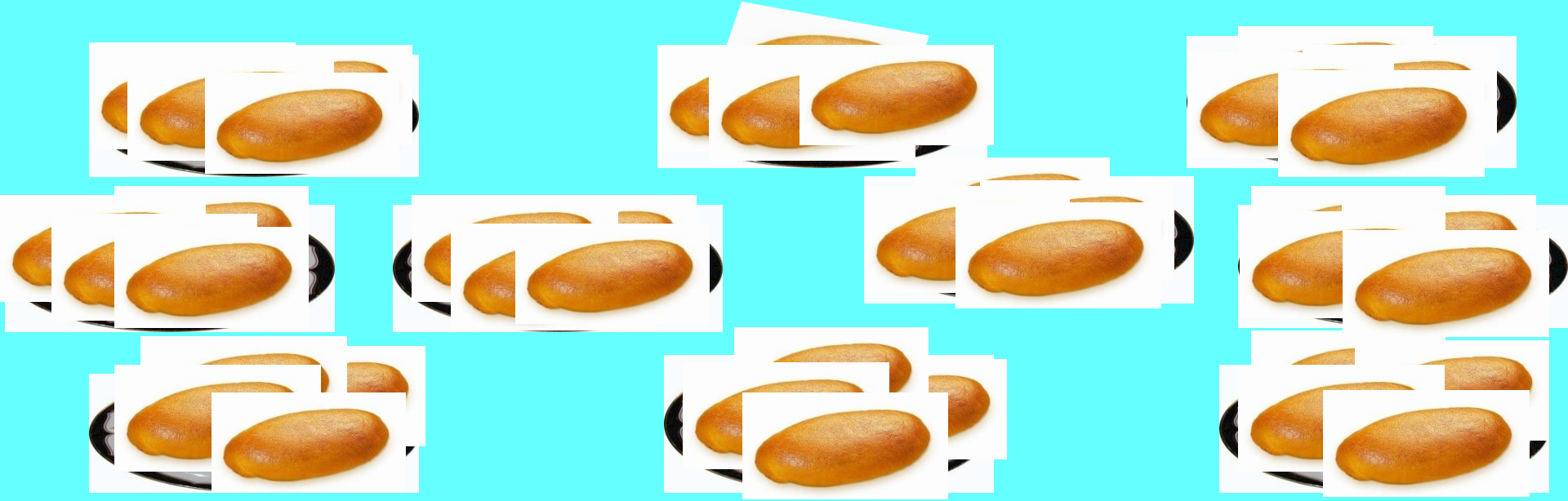

?

$4 \cdot 10 = 40$ (п.)

Ответ: 40 пирожков.

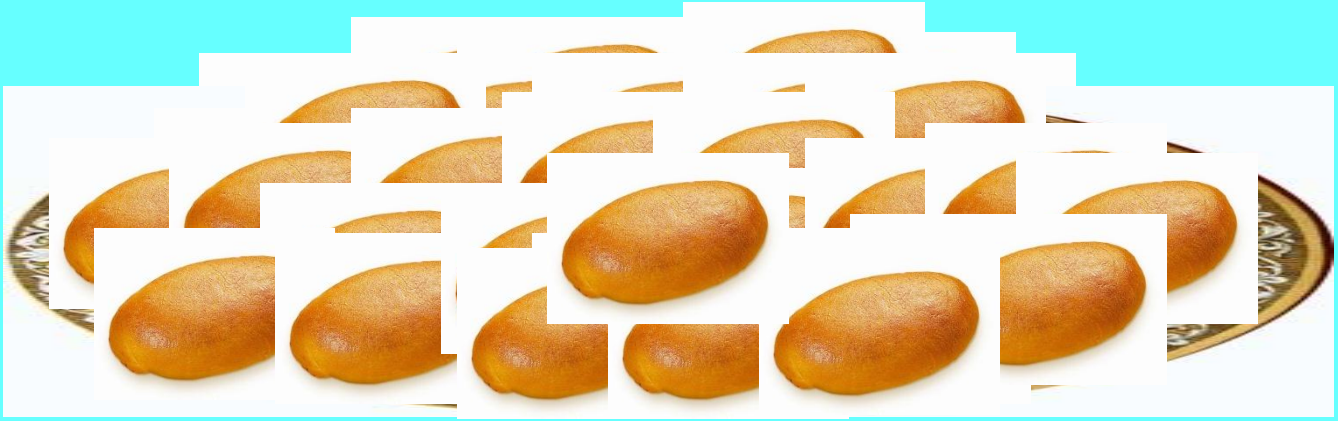

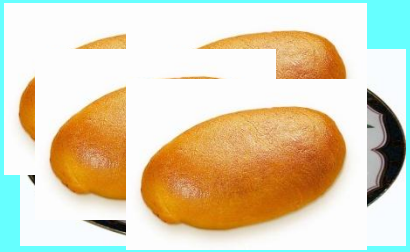

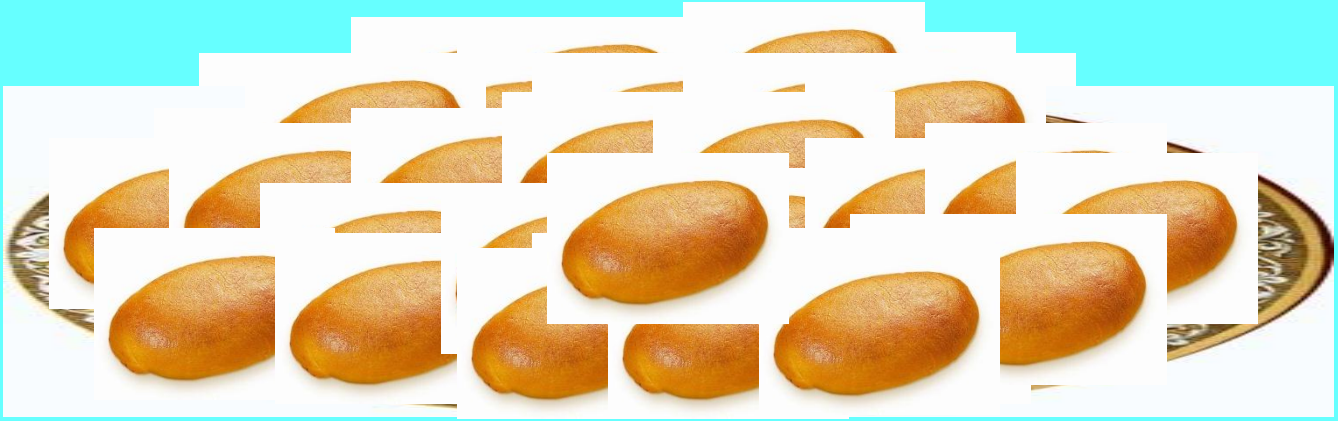

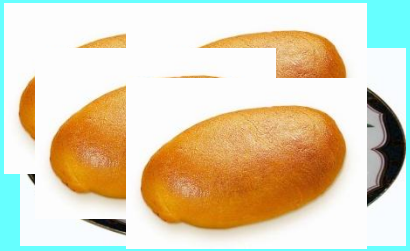

. . . . . .

? т.

. . . . . .

? т.

40 : 4 = 10 (т.)

Ответ: 10 тарелок.

Чтобы умножить число на 10, можно к этому числу приписать справа ноль.

При делении круглого числа на 10, у делимого надо отбросить один ноль.

Проверь себя

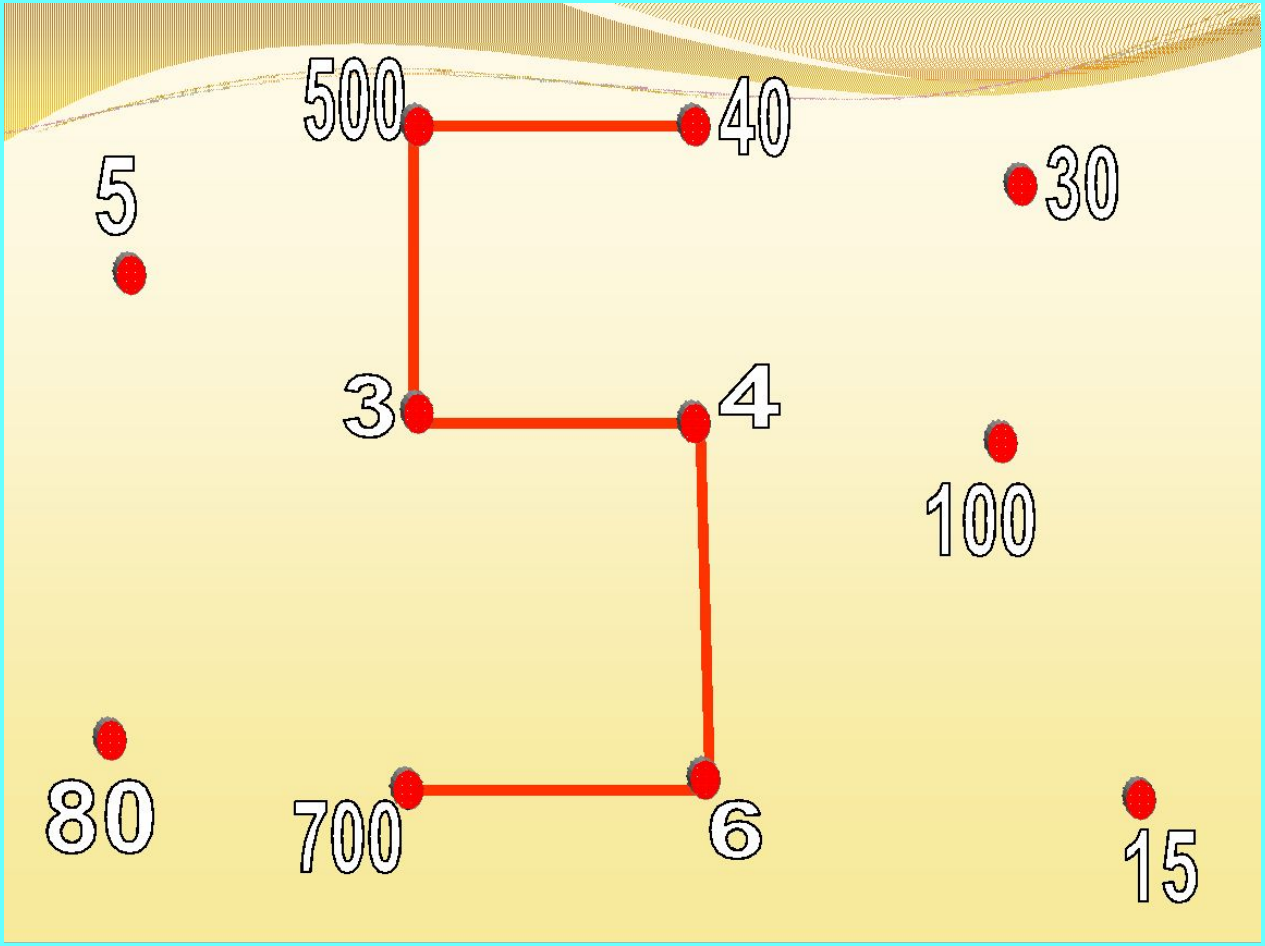

Проверь себя

Сделай свой выбор!

1.	Вычисли: 5 · 10 = 50 100 · 9 = 900 70 : 10 = 7 400 : 100 = 4
2.	Вставь пропущенные числа: 6 · 10 = 60 800 : 100 = 8 4 · 100 = 400 300 : 100 = 3
3.	Составь выражения, используя числа первого равенства 5 · 100 = 500 500 : 5 = 100 100 · 5 = 500 500 : 100 = 5

Подведение итогов

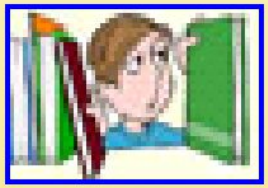

Какое новое открытие для себя сделали?