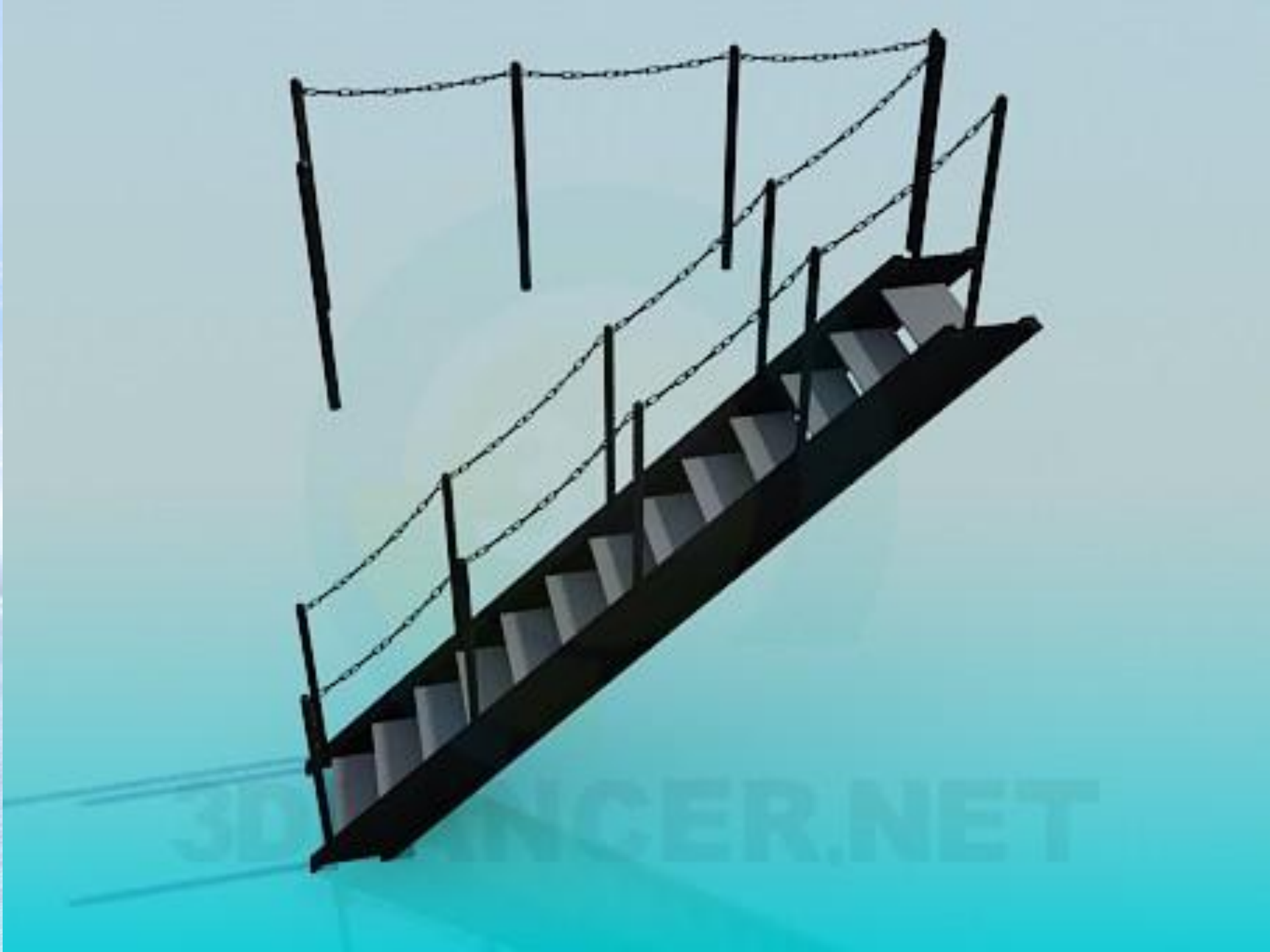
3DRANGER.NET

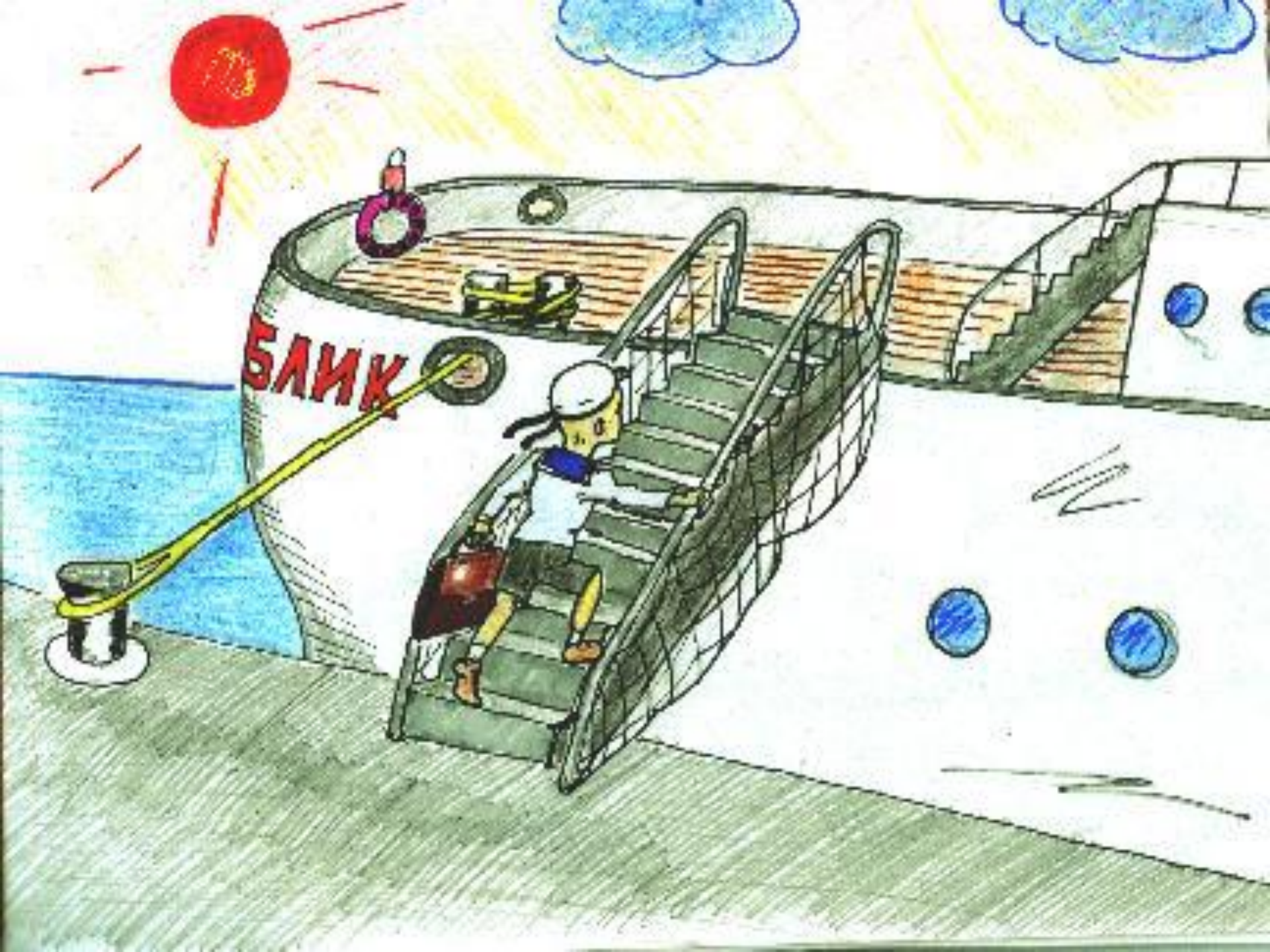
БЛИК

ПОБЕДА

13 – 9 = 4

60 + 16 = 76

100 – 14 = 86

60 – 27 = 33

15 – 7 = 8

74 + 19 = 93

4	8	33	76	86	93
п	д	е	о	б	а

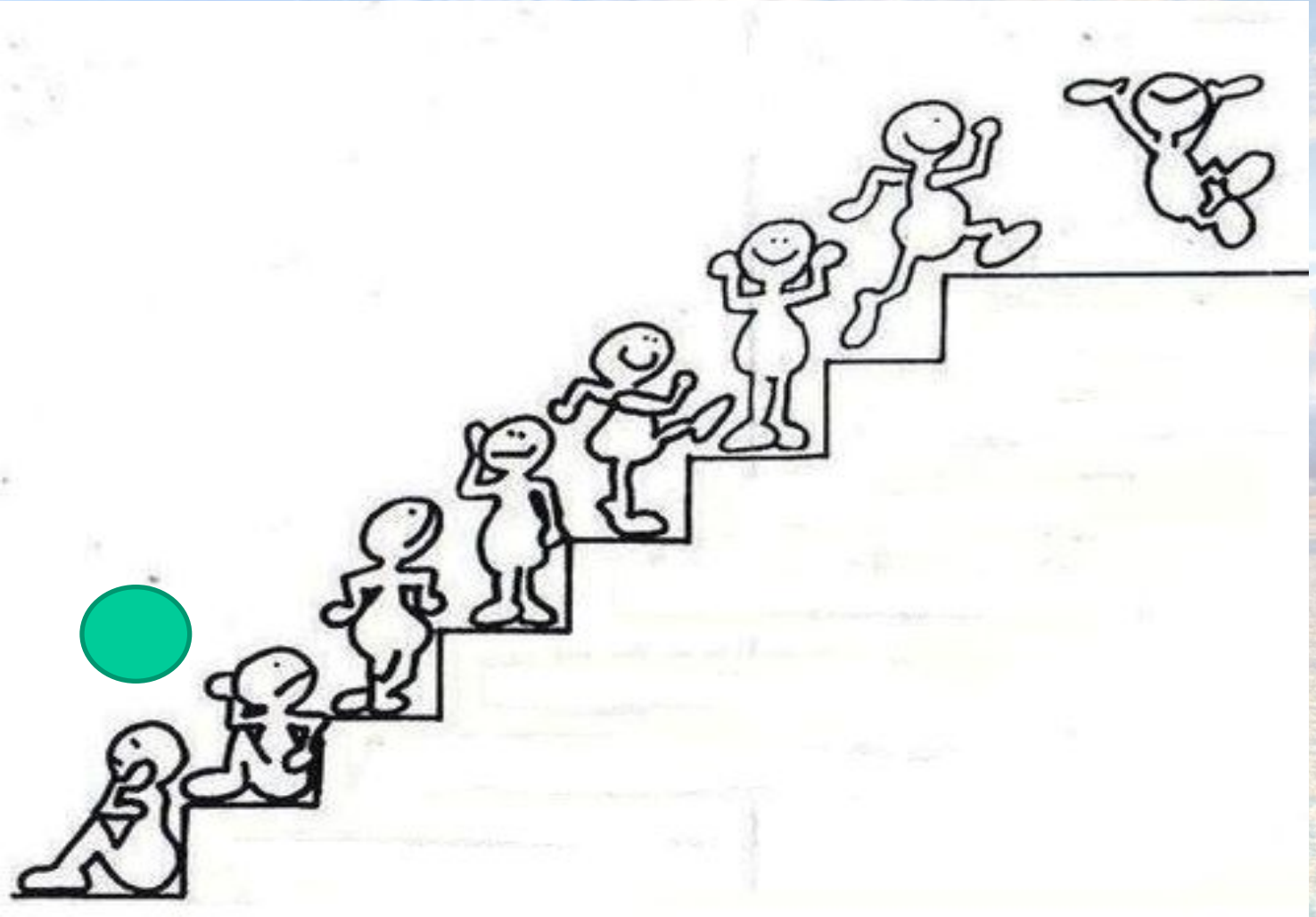

«Путешествие по островам занимательной математики»

3 класс

Решение логических задач

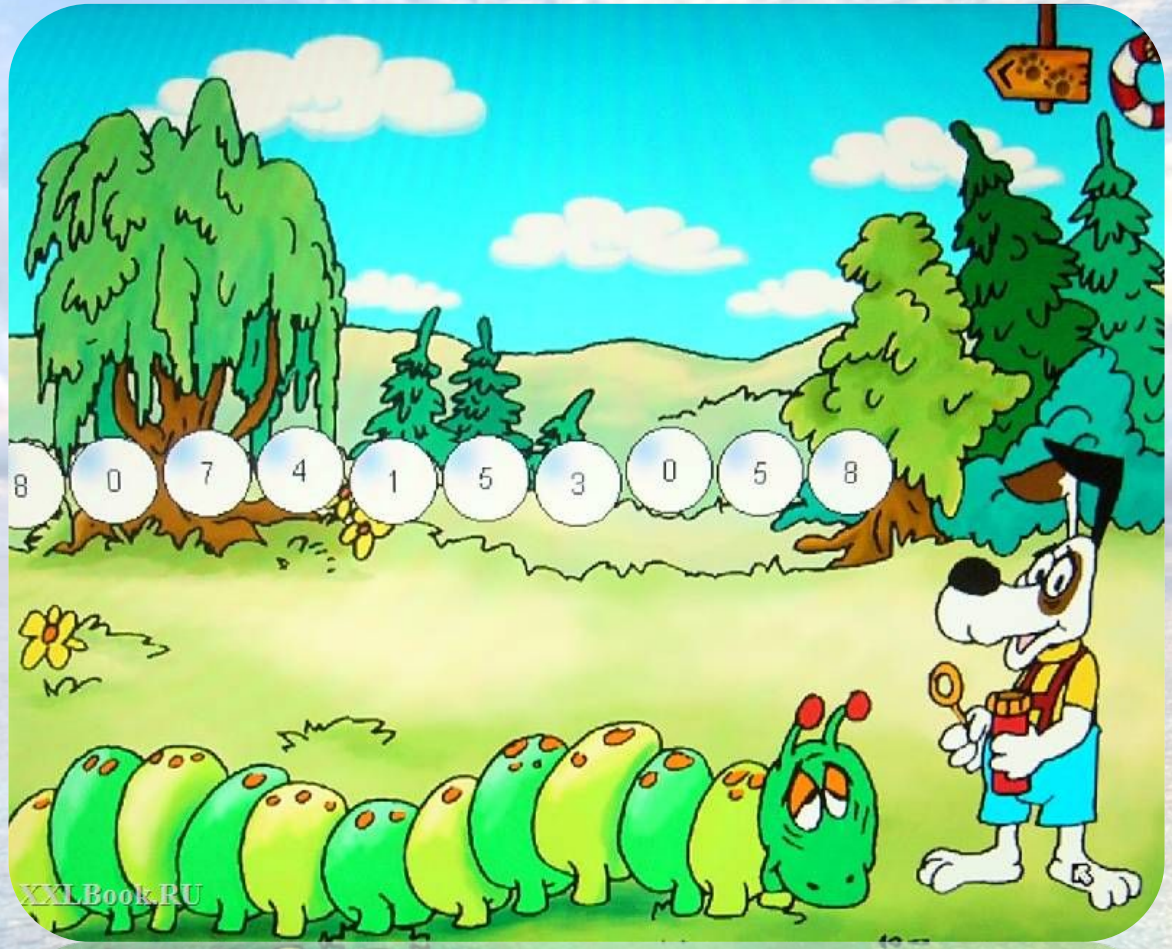

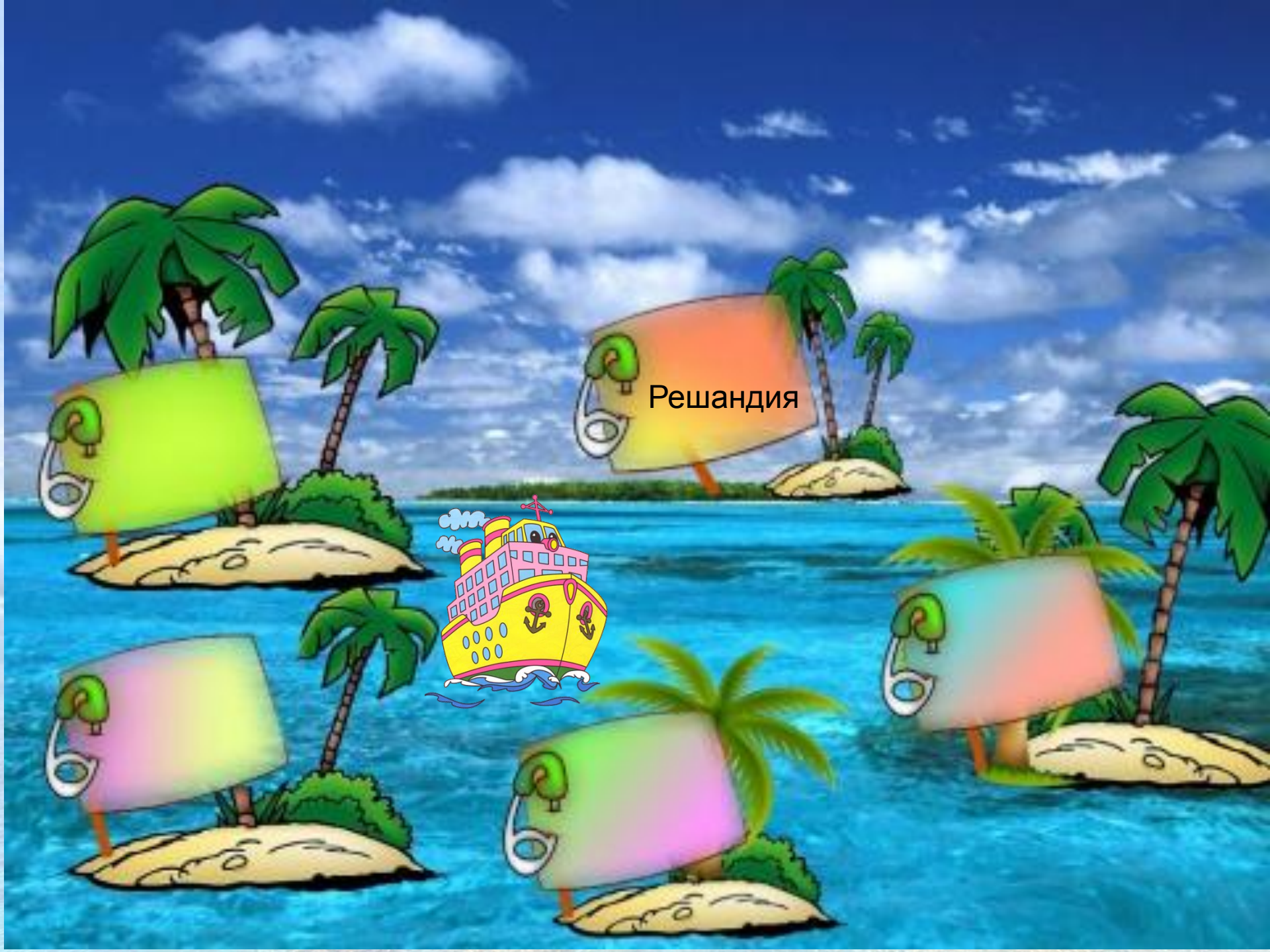
Решандия

1	**2**	**3**	**4**	**5**	**6**	**7**	**8**	**9**	**10**
11	3	7	6	5	14	16	4	7	4

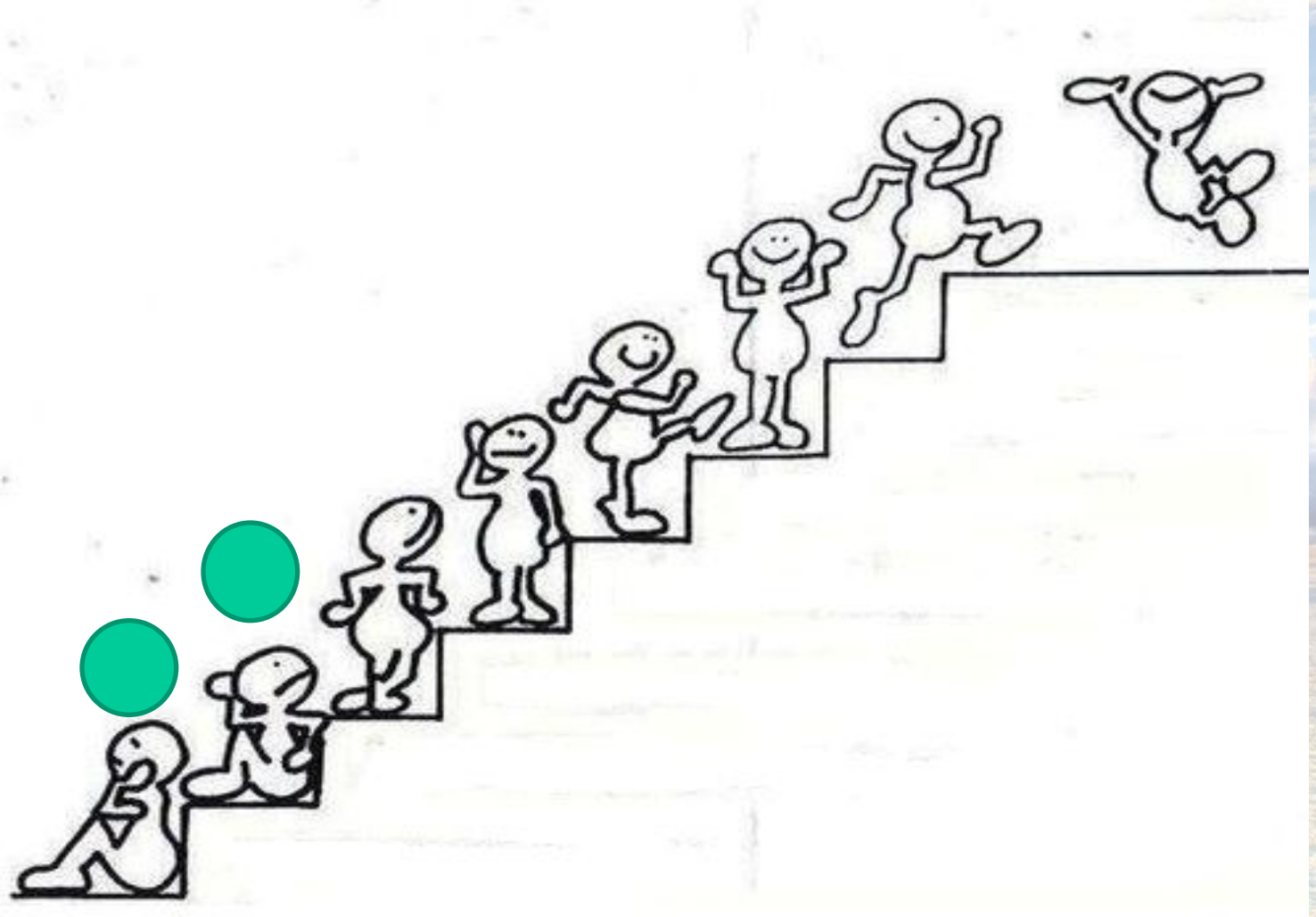

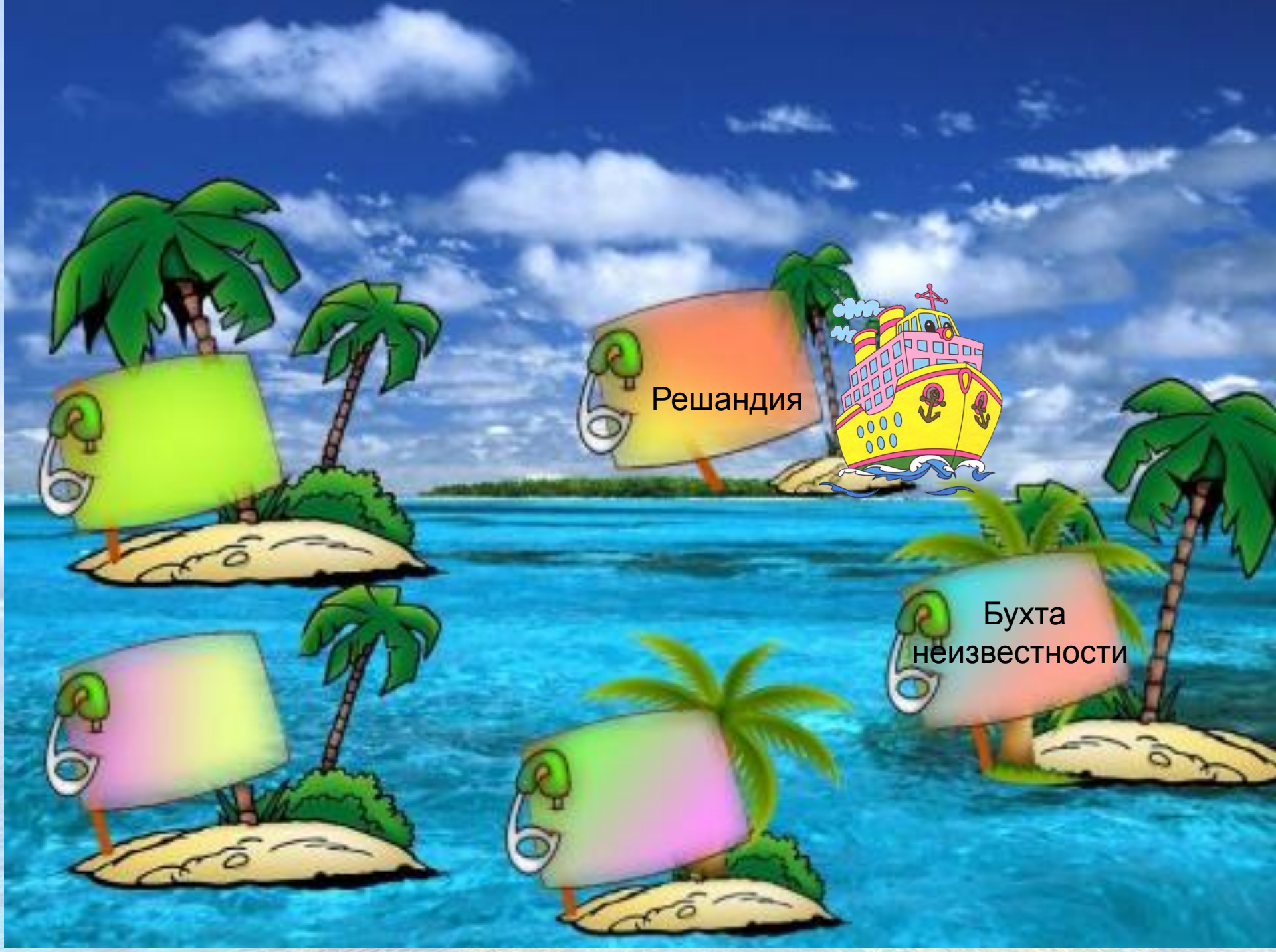
Решандия
Бухта неизвестности

Бухта Неизвестности

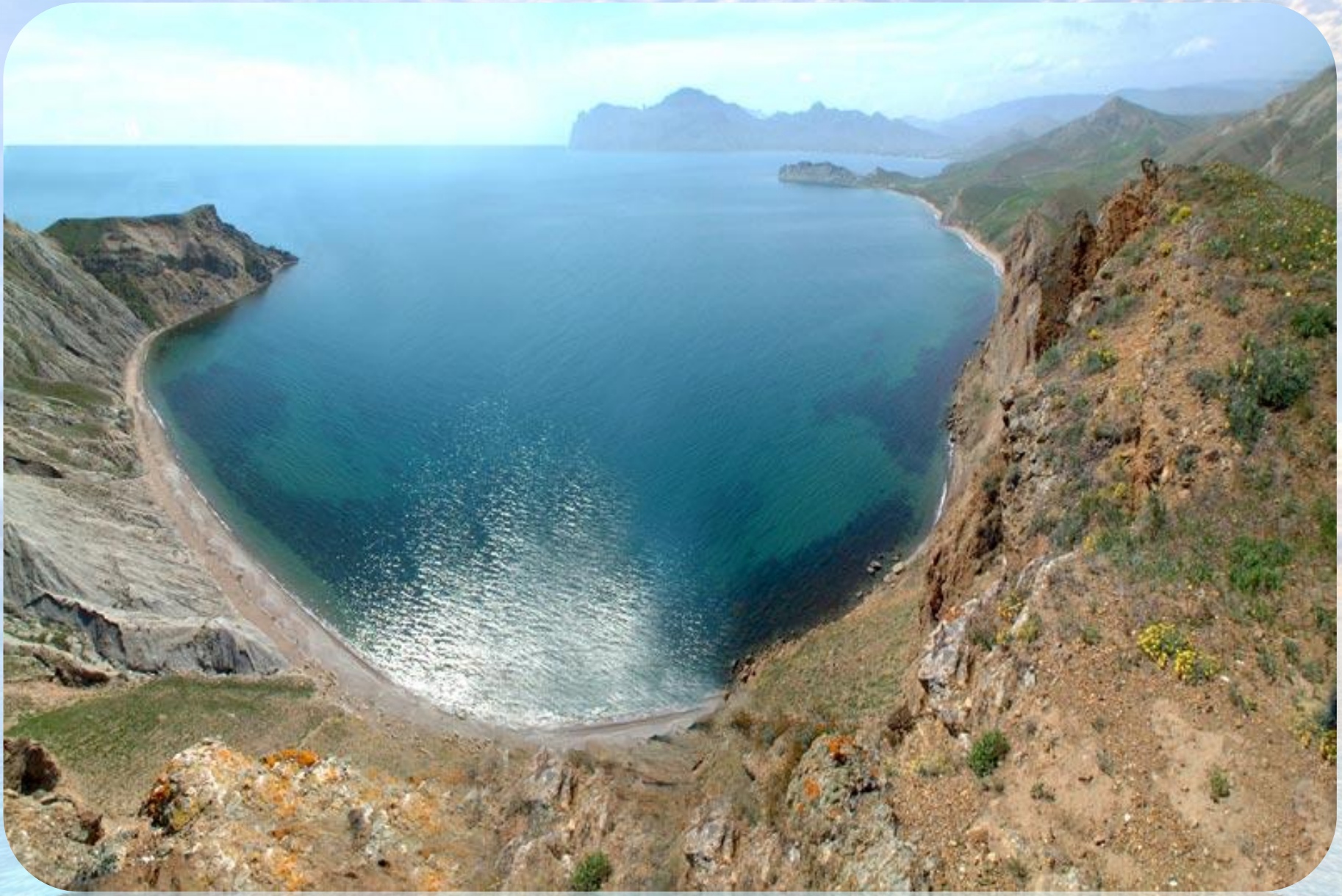

Блицтурнир

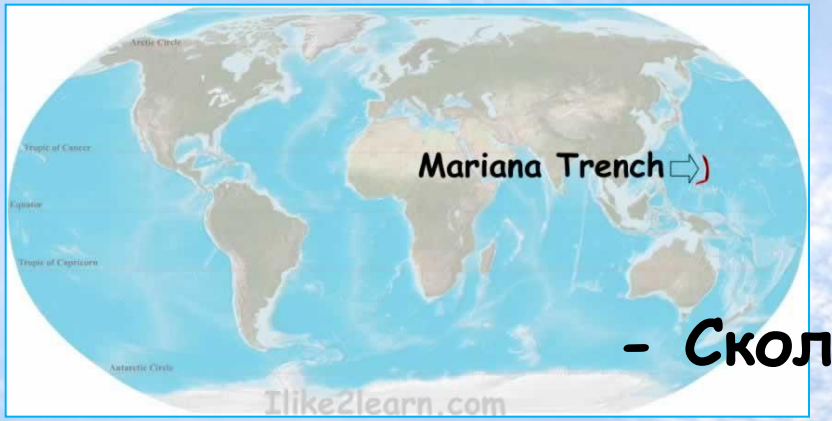

- Сколько солнышек на небе?

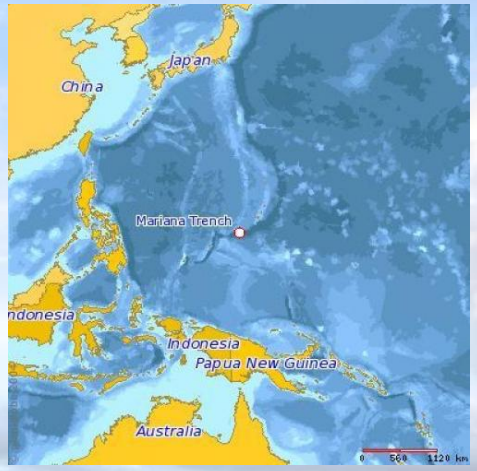

-Сколько колёс у 2 машин?

-Сколько хвостов у 20 коров?

-Сколько ушей у 5 мышей?

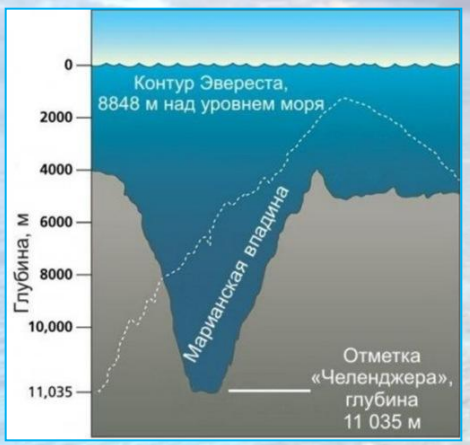

-Сколько огоньков у светофора?

-Сколько ног у 4 кошек?

-Сколько цветов у радуги?

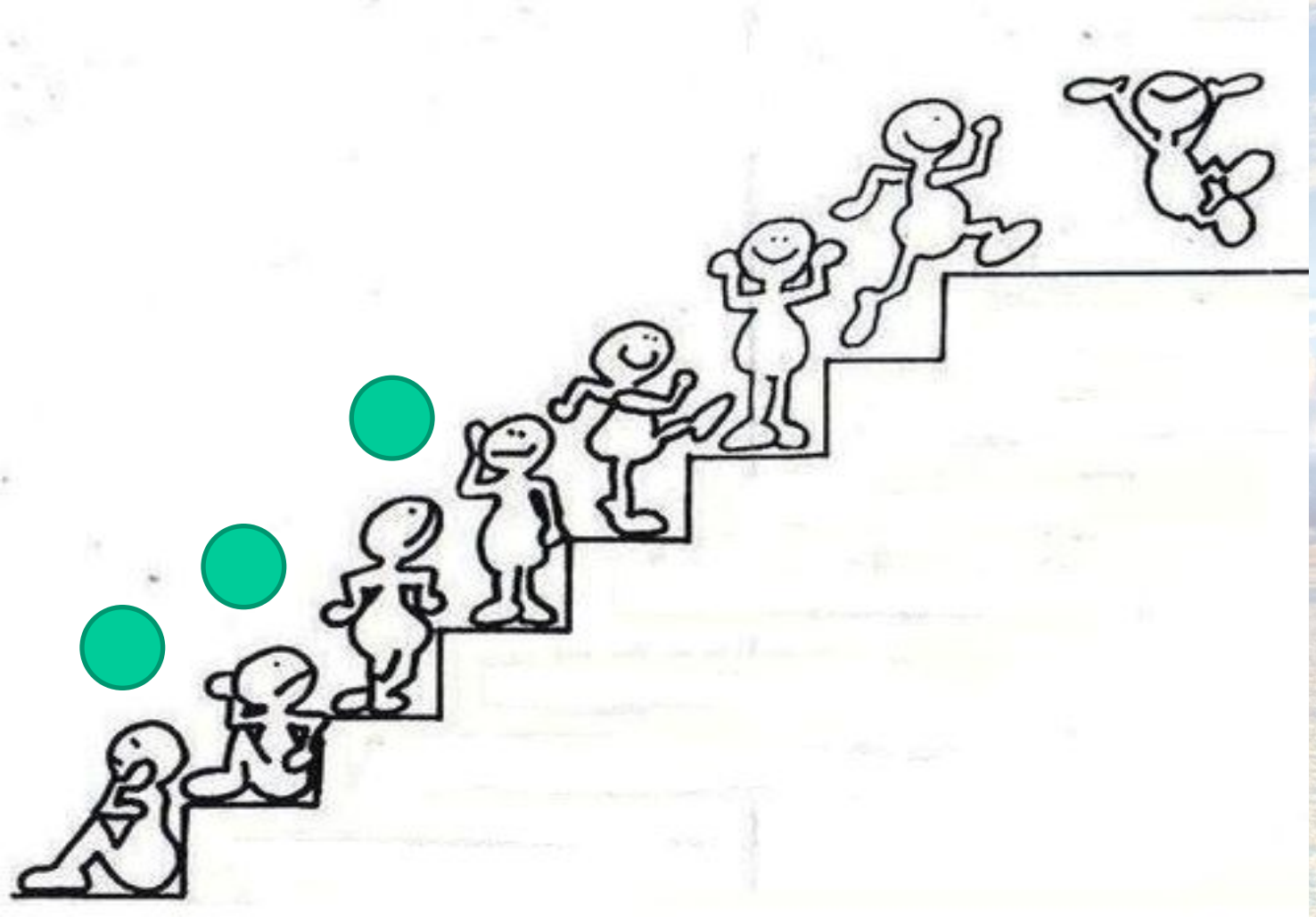

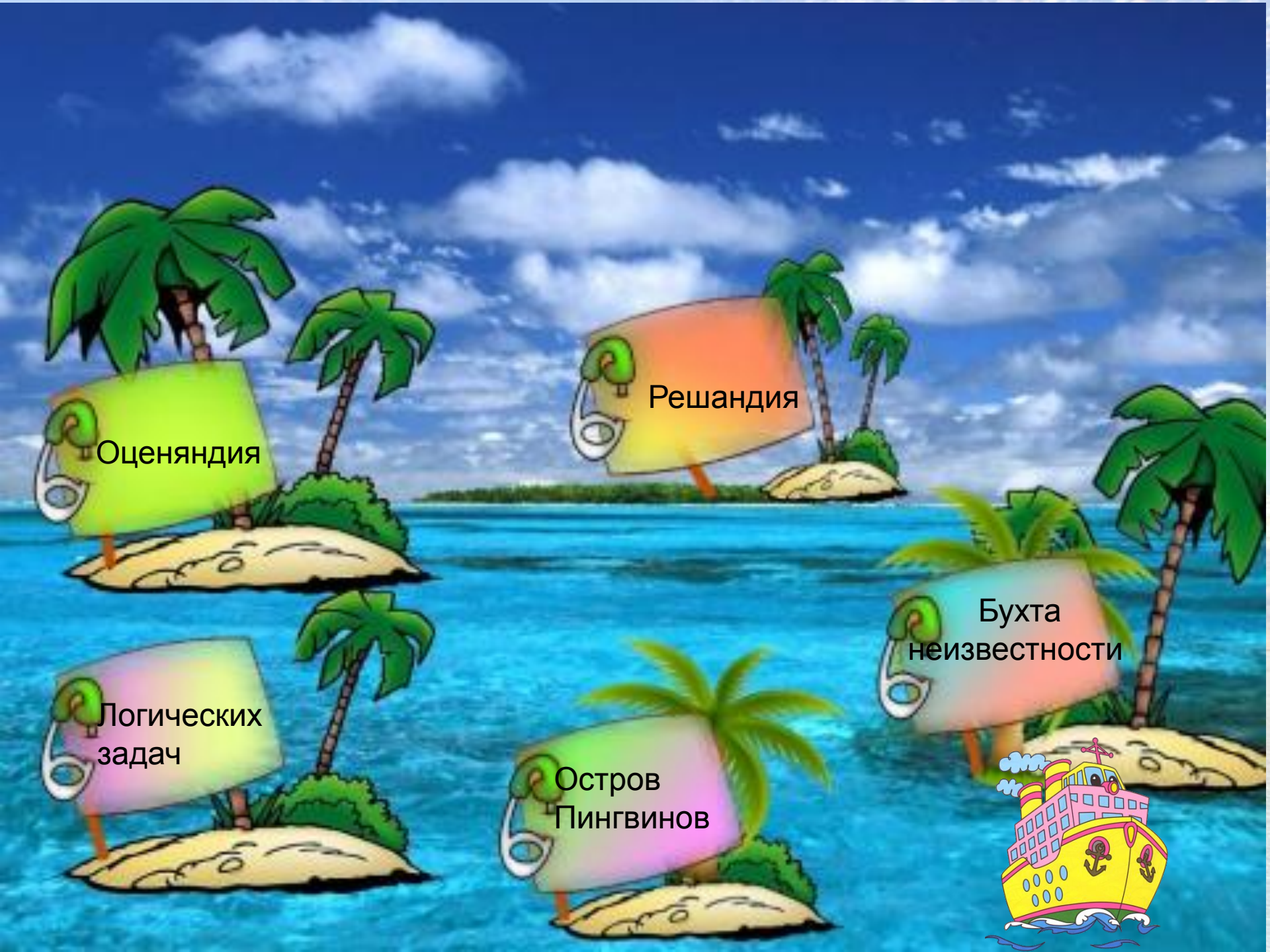

1	2	3	4	5	6	7
1	8	20	10	3	16	7

Оценяндия
Решандия
Бухта неизвестности
Логических задач
Остров Пингвинов

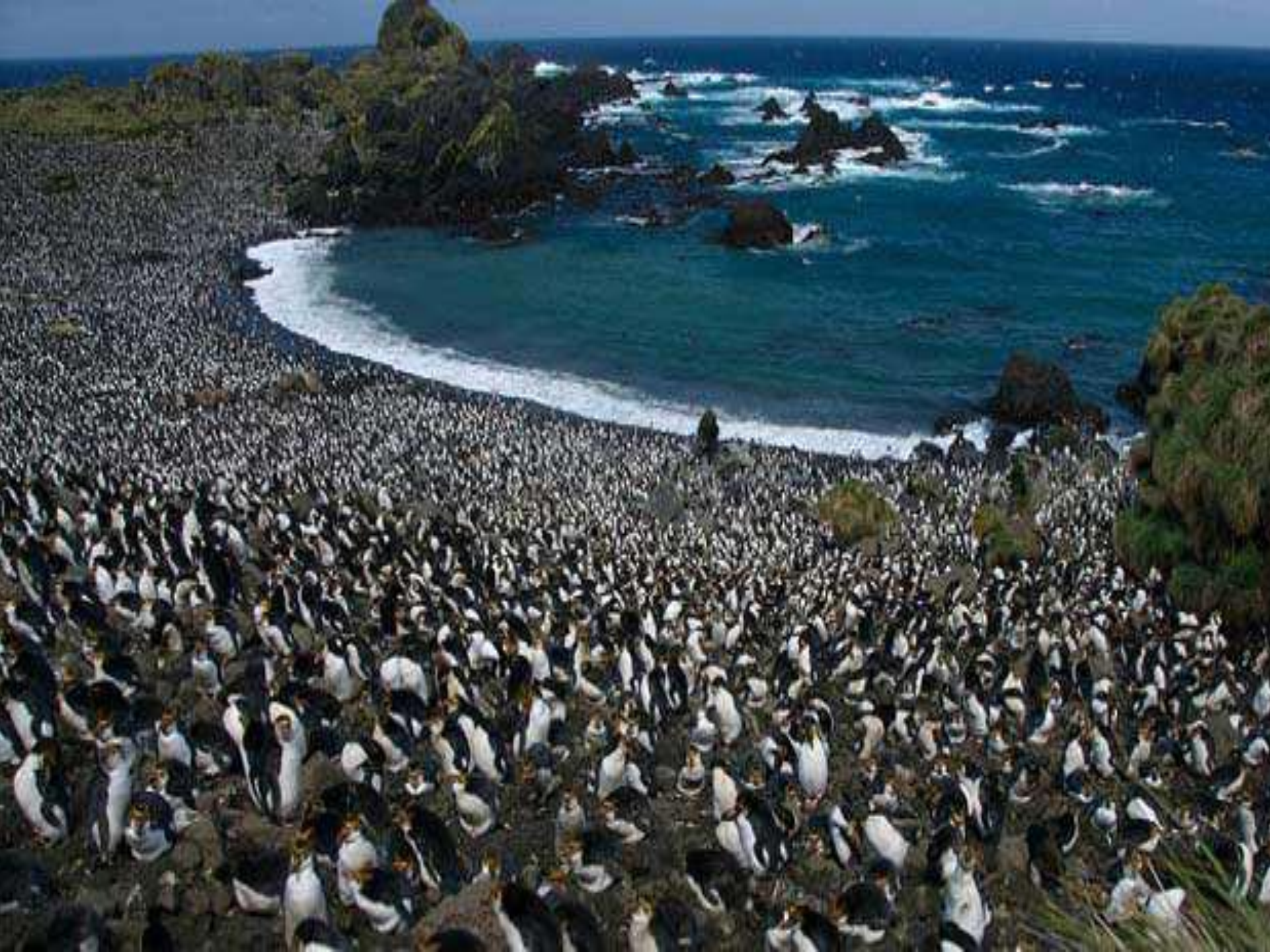

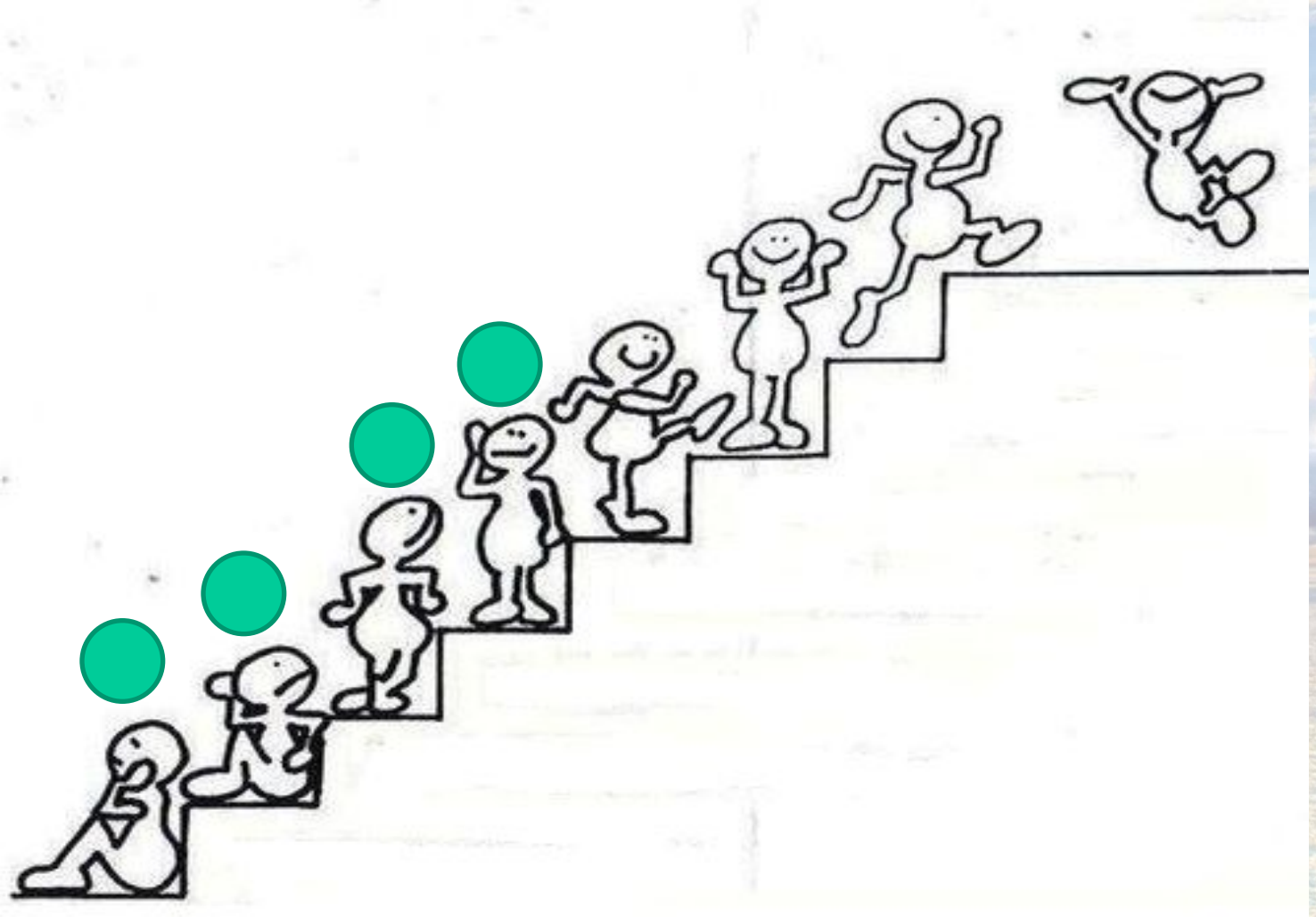

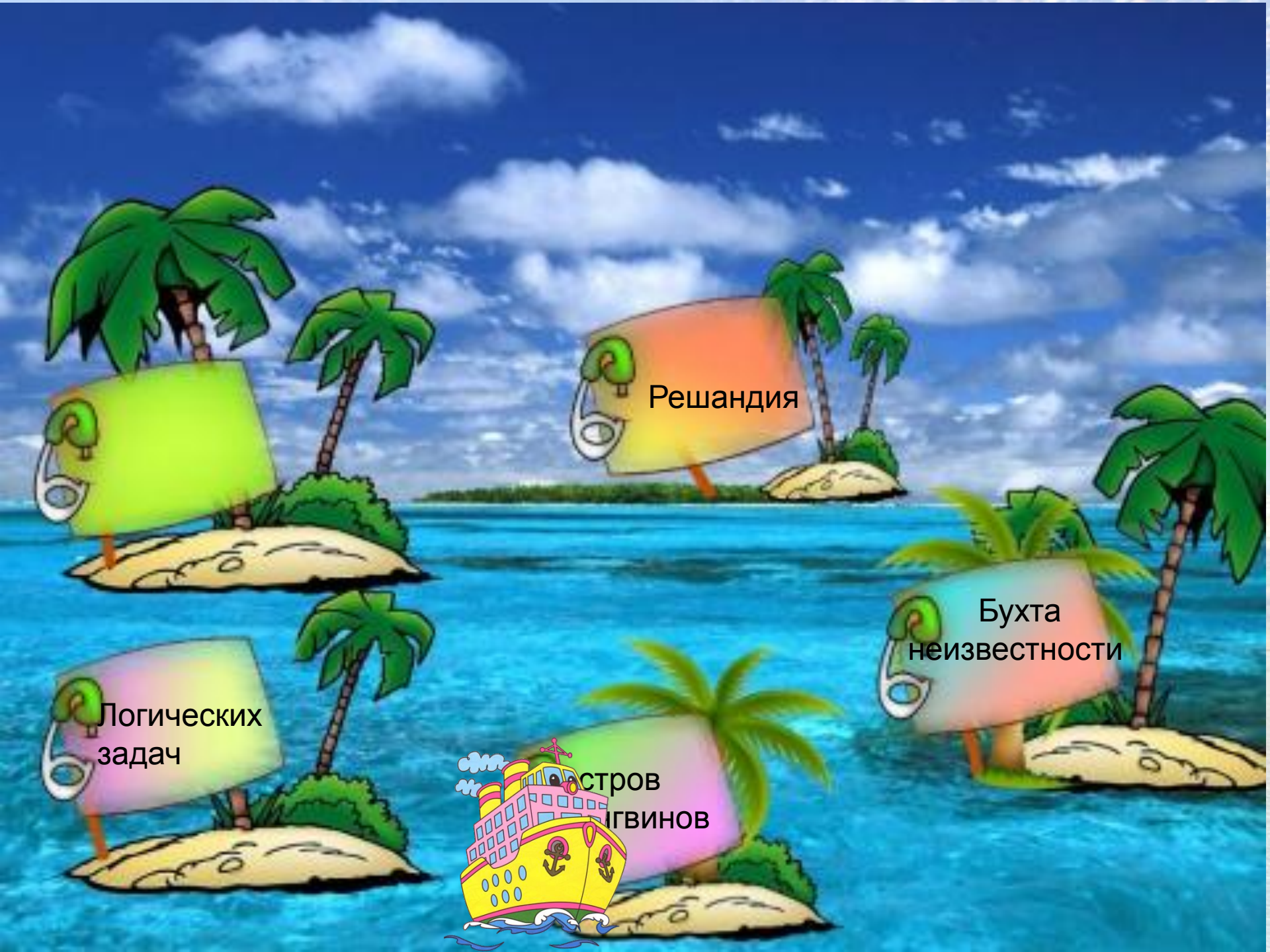
Решандия
Бухта неизвестности
Логических задач
стров
гвинов

Остров Логических задач

Задача «Сколько было остановок?»

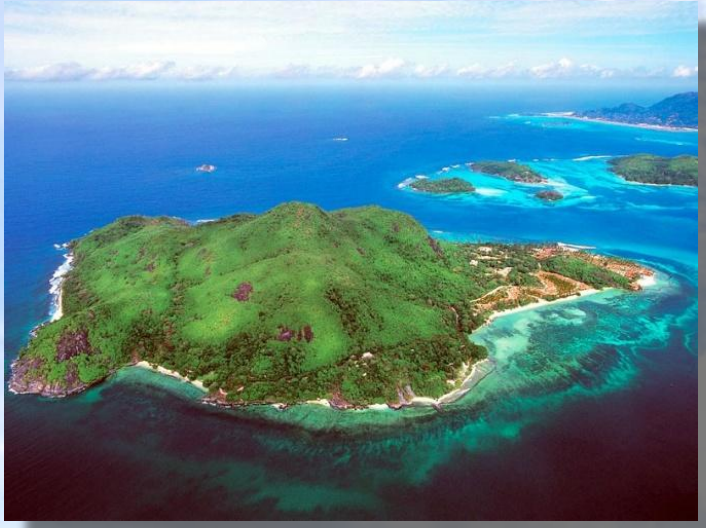

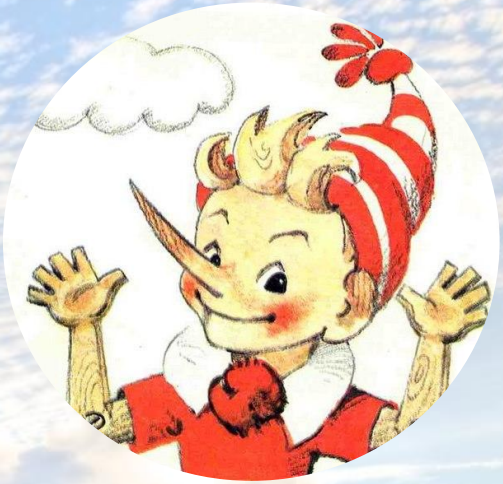

Буратино сел в автобус. В автобусе, кроме него, было ещё 17 пассажиров. На первой остановке в автобус вошло 6 зайцев, а вышло 2. На второй остановке вошло ещё 10 лисиц и белок, но никто не вышел. На следующей остановке вошло 3 медведя, а вышло 8. Потом на остановке вышло ещё 4 зайца, а вошло 7. А потом на остановке вполз 1 ёж с целой кучею яблок на иголках. Сколько было остановок?

Логическая задача «Гуси и поросята»

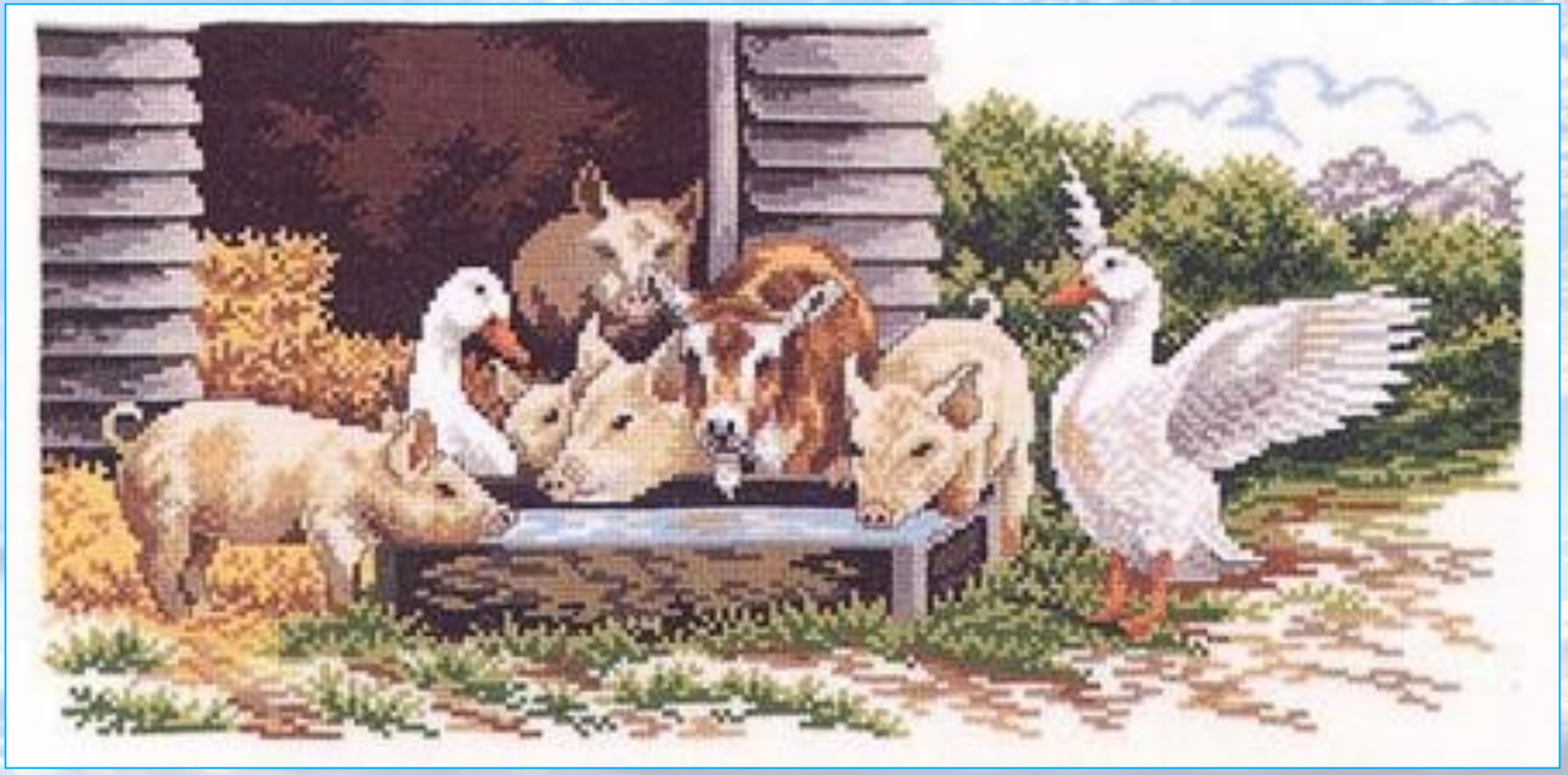

Во дворе были гуси и поросята. Всего 3 головы и 8 ног.
Сколько было гусей и сколько поросят?

Задача «Незнайка и друзья»

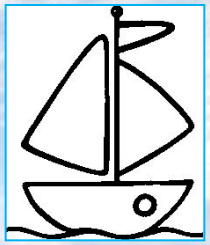

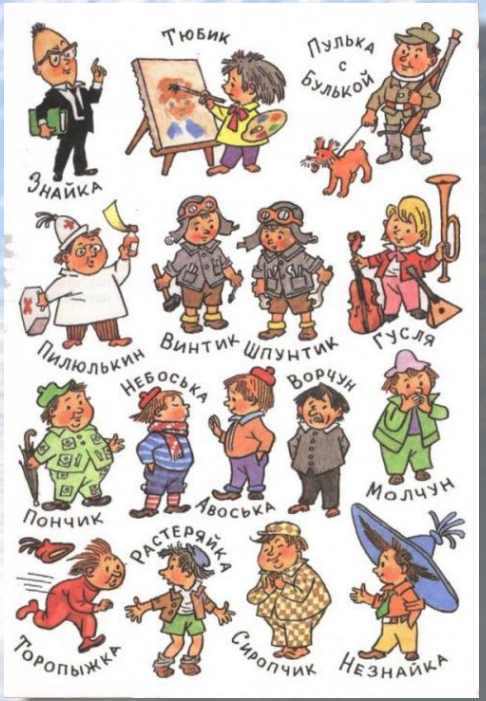

Незнайка, Знайка, Винтик и Шпунтик смастерили кораблики: зелёные, синие, красные и жёлтые. Каждый делал кораблики только одного цвета.
Незнайка и Знайка не красные, Винтик и Незнайка не захотели мастерить синие, а Знайка не делал ни синие, ни жёлтые.
Кто смастерил какие кораблики?

	Незнайка	Знайка	Винтик	Шпунтик
зелёные		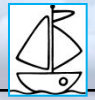		
синие				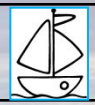
красные			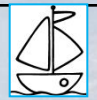	
жёлтые	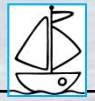			

Задача «Волк и рыба»

Волк поймал 15 окуней и разложил их на 5 кучек так, что в каждой кучке было разное количество рыб. Разложите и вы так же.

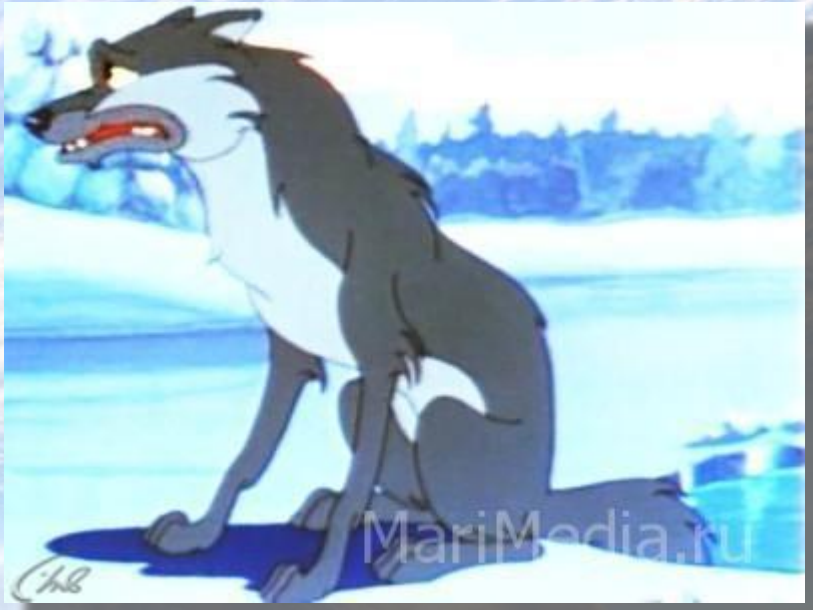

15

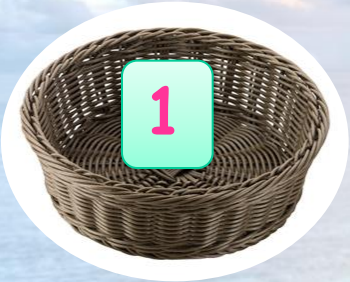

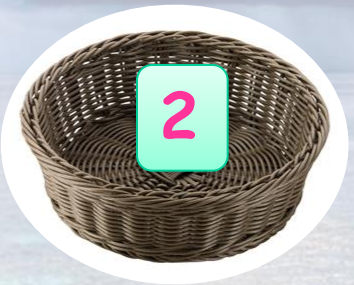

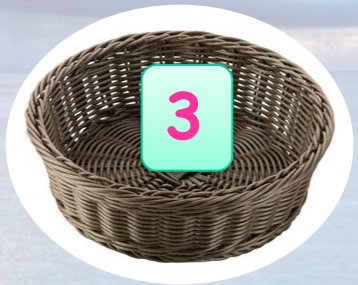

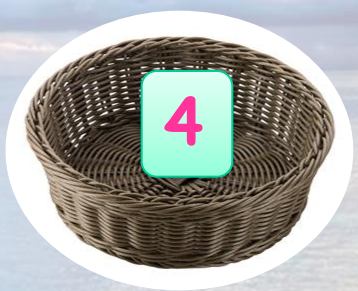

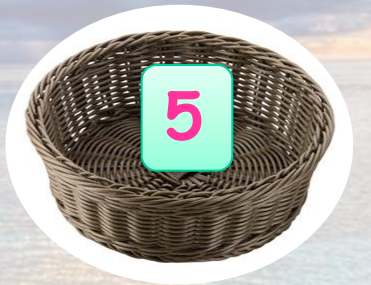

Задача «Три медведя»

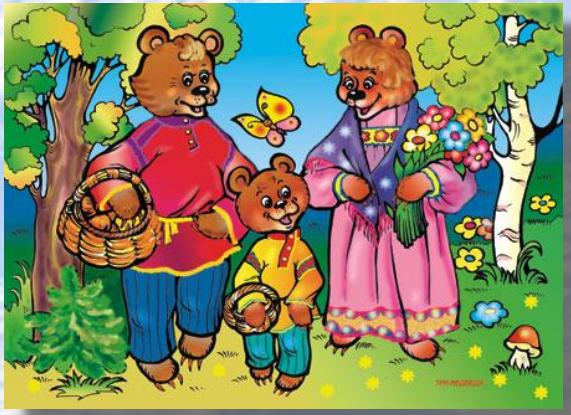

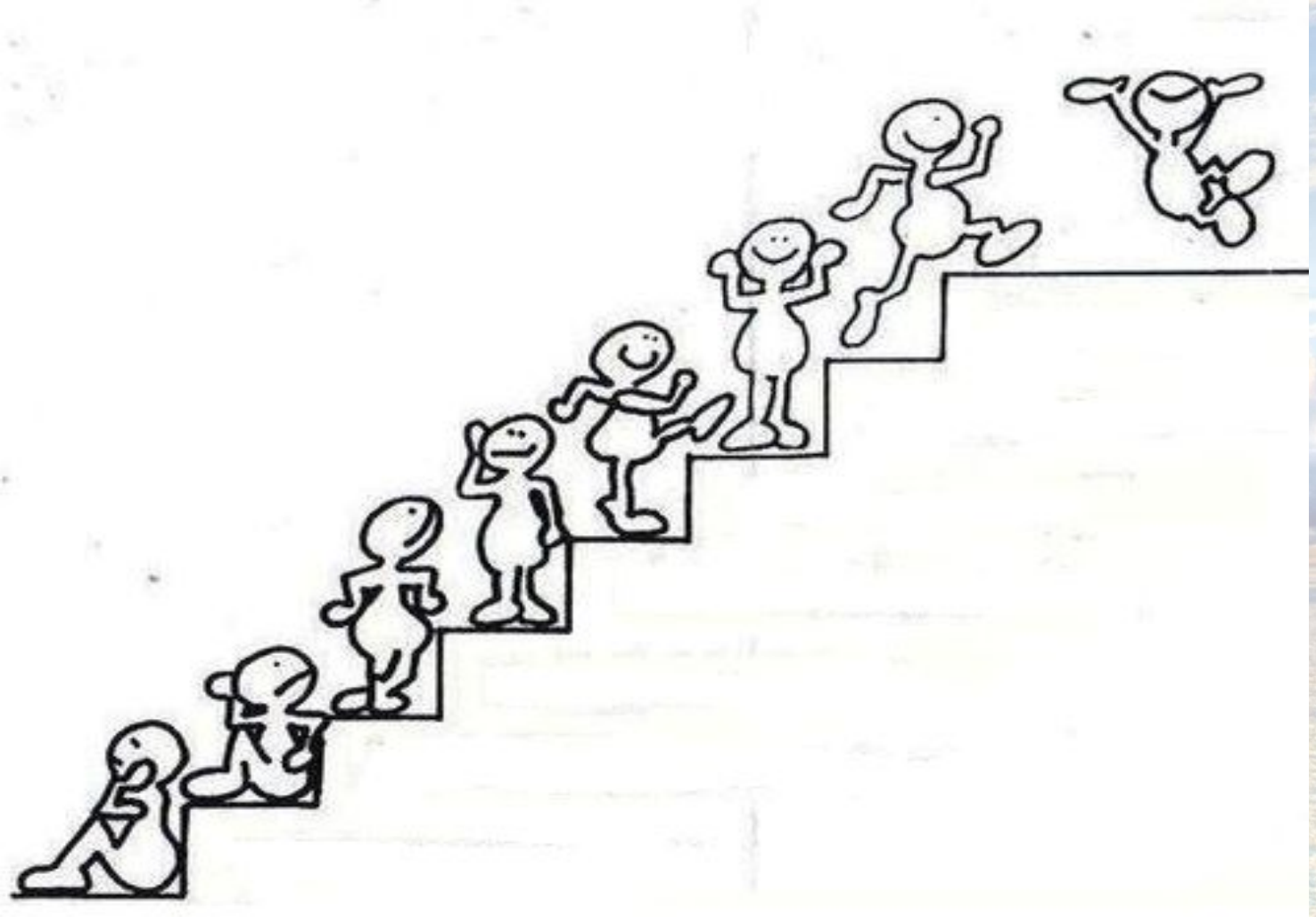

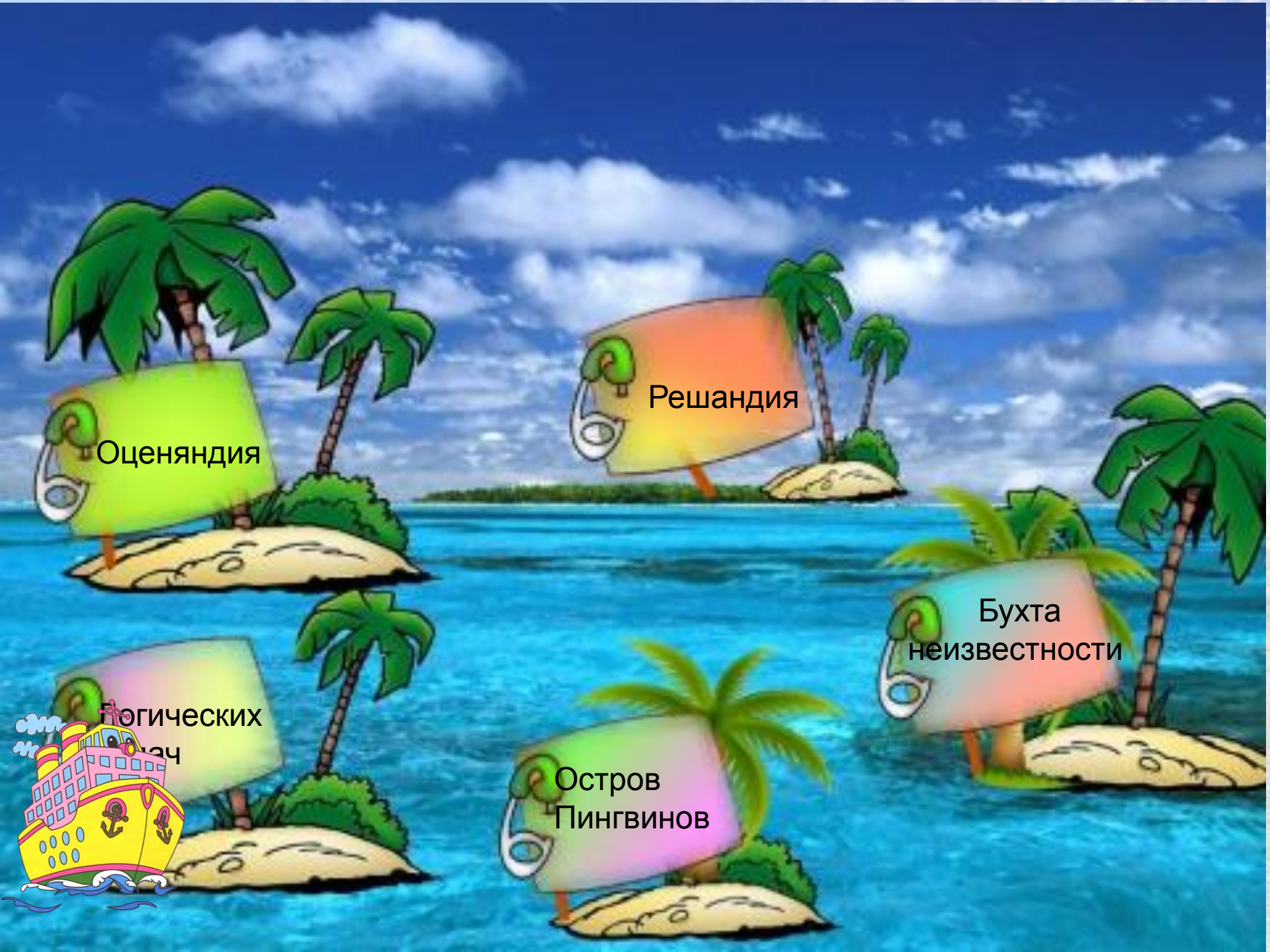

Медведь, Медведиха и маленький Мишутка нарядились в новые курточки жёлтого сиреневого и оранжевого цвета и надели такого же цвета шапочки. У Медведя курточка и шапочка оказались одного цвета, Медведиха никогда не носит одежду жёлтого цвета, а Мишутка надел сиреневую шапочку и курточку другого цвета. Как были одеты медведи?

Медведь		Медведиха		Мишутка	
Одного цвета		Не жёлтая		Разного цвета	
К.		К.		К.	
Ш.		Ш.		Ш.	

Медведь		Медведиха		Мишутка	
Одного цвета		Не жёлтая		Разного цвета	
К.	Жёлт.	К.	Сиренев.	К.	Оранжев.
Ш.	Жёлт.	Ш.	Оранжев.	Ш.	Сиренев.

Оценяндия
Решандия
Бухта неизвестности
Логических задач
Остров Пингвинов

Рефлексия

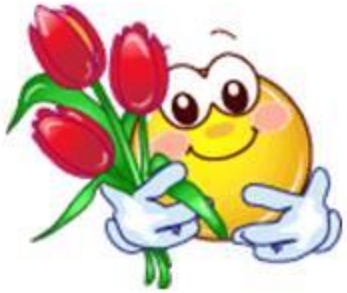

было интересно…

было трудно…

я выполнял задания…

я понял, что…

теперь я могу…

у меня получилось …

я смог…

я попробую…

меня удивило…

мне захотелось…

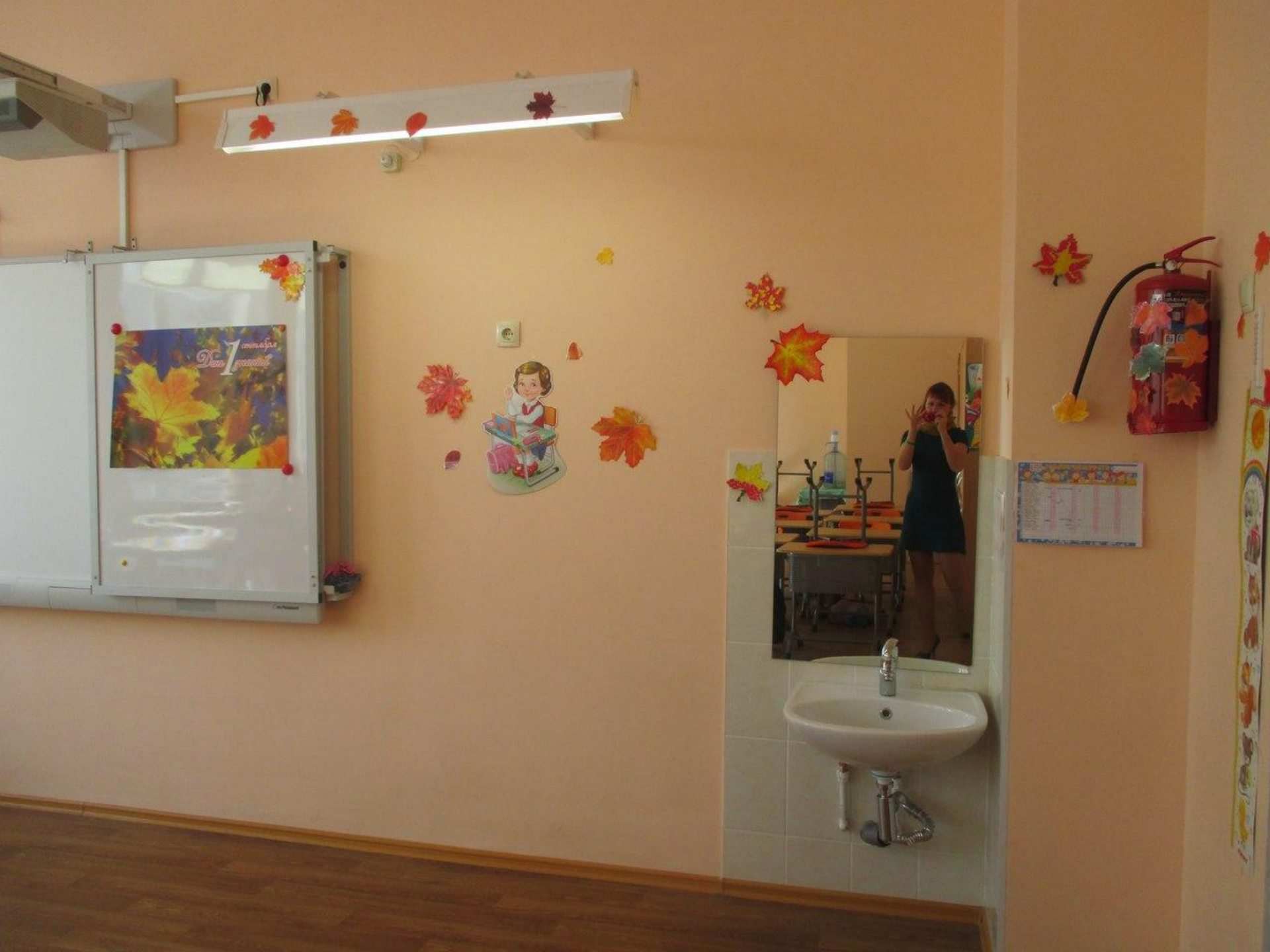
1 сентября
День знаний