Число и цифра 4

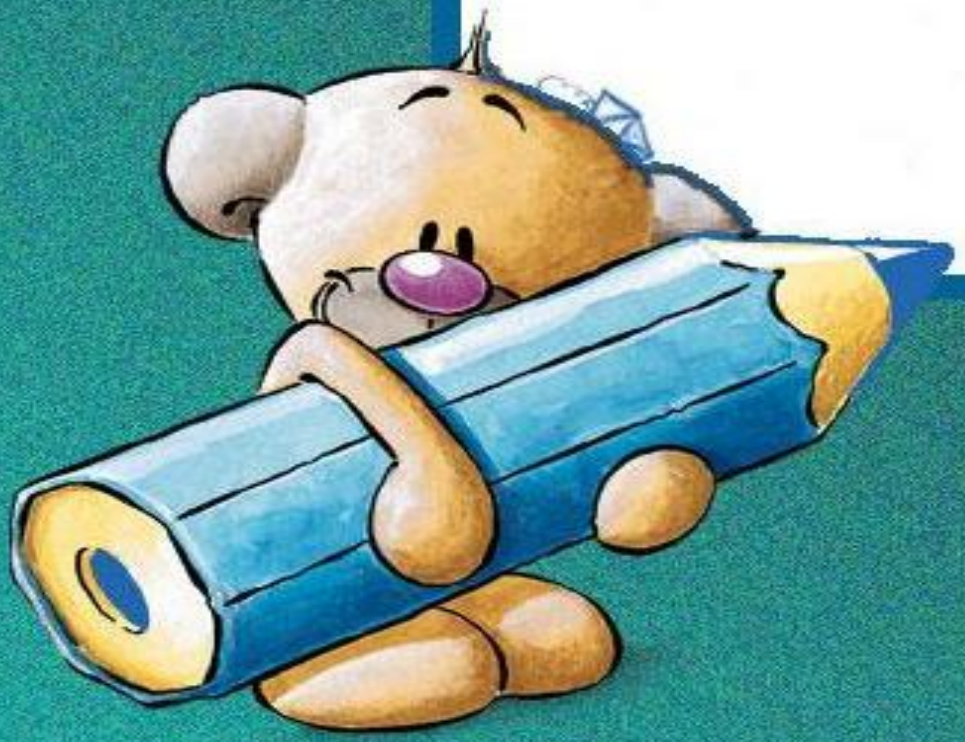

FedotoVA

K

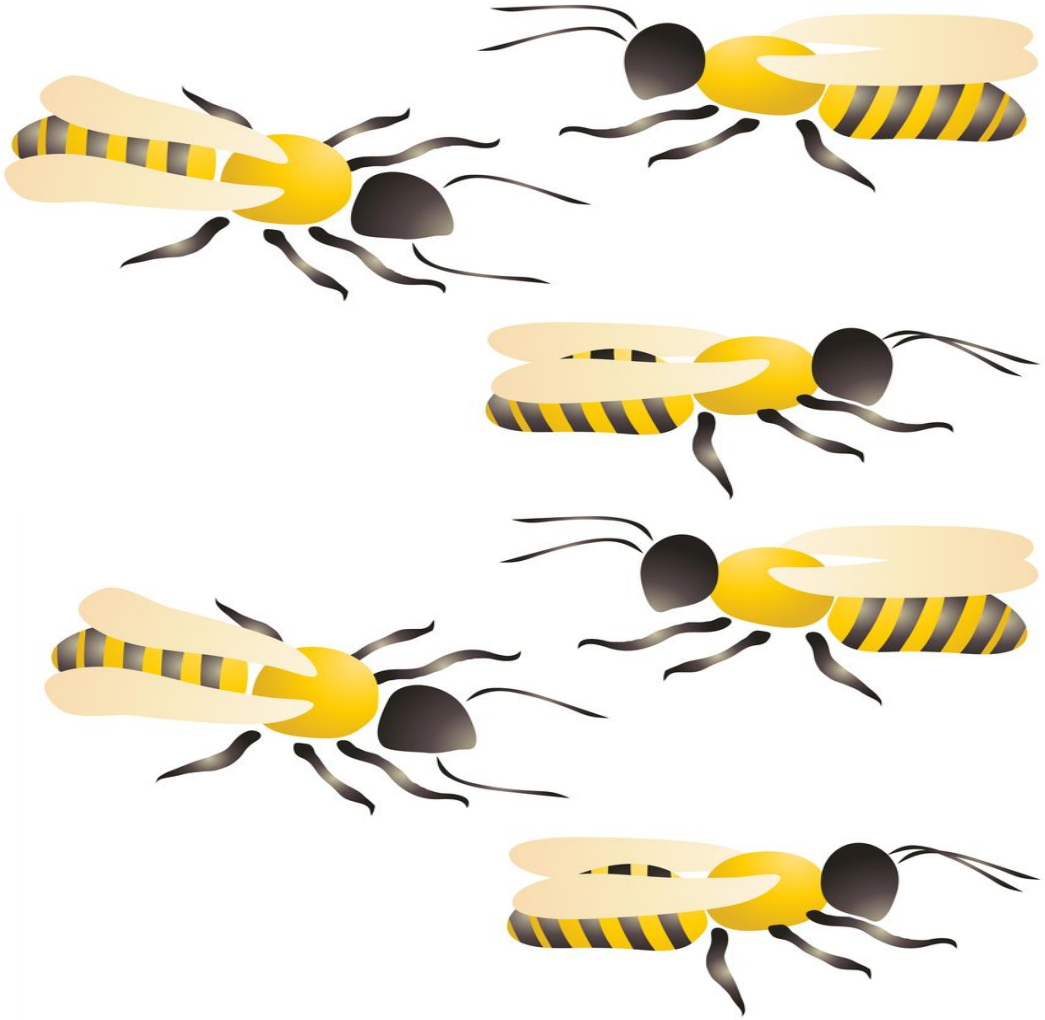

КОСЫ

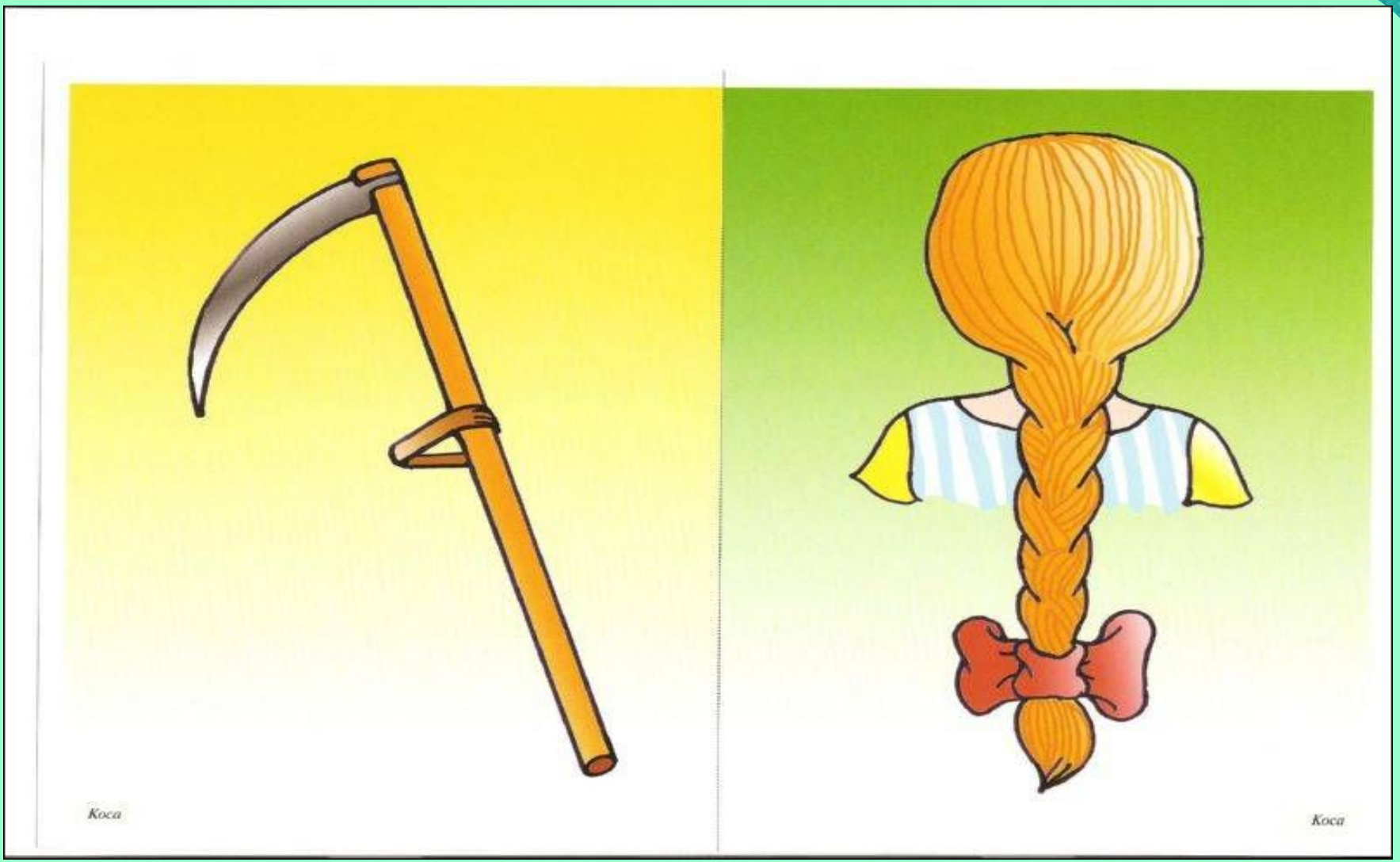

ТИ

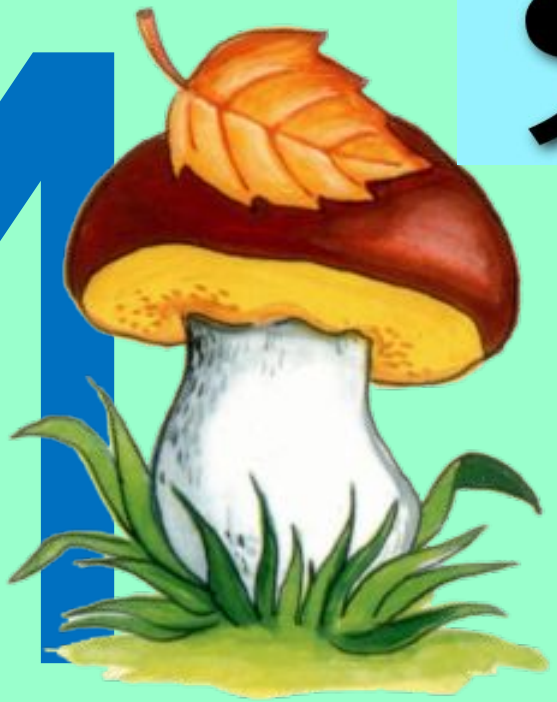

,,

ТИГР

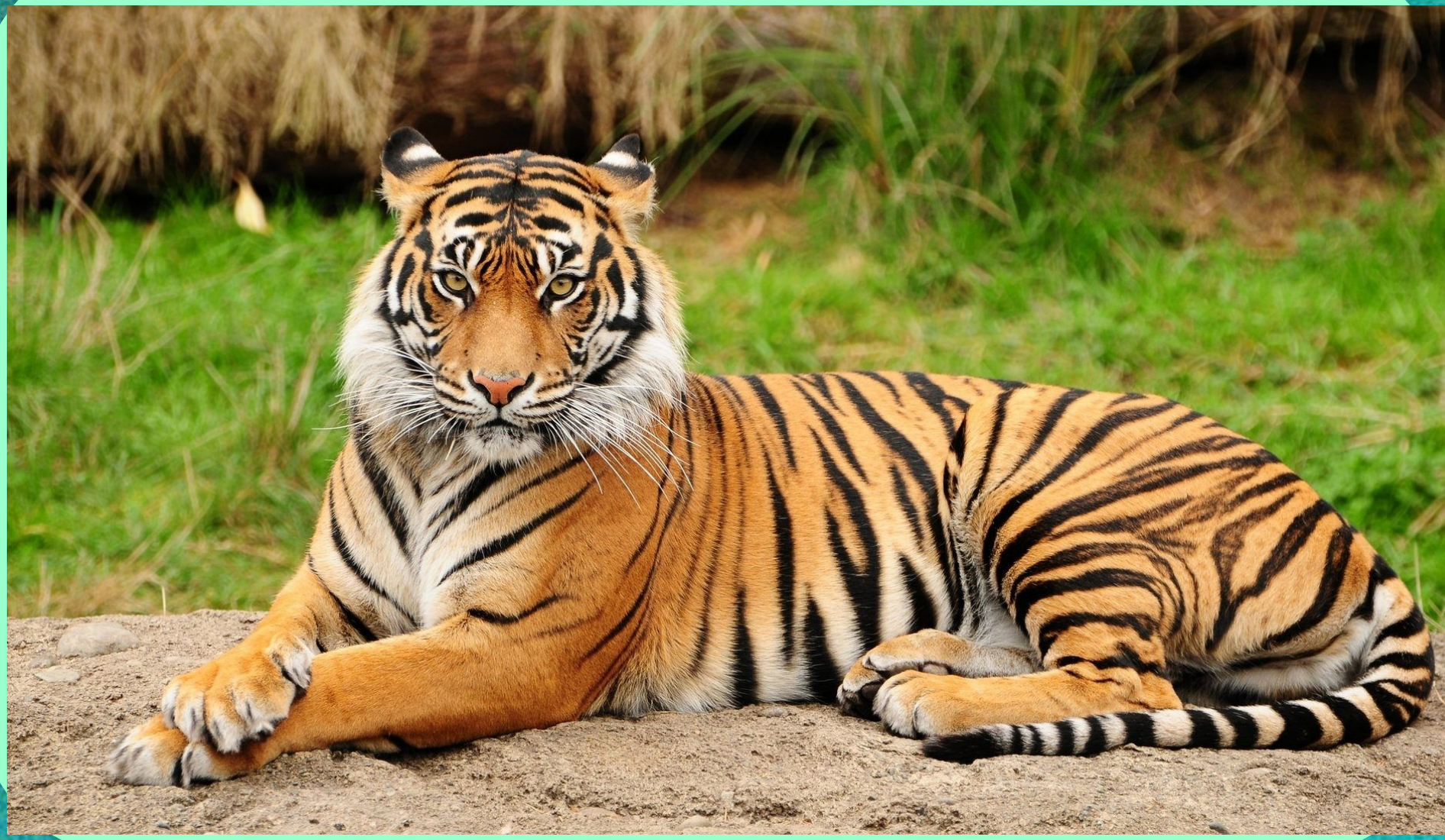

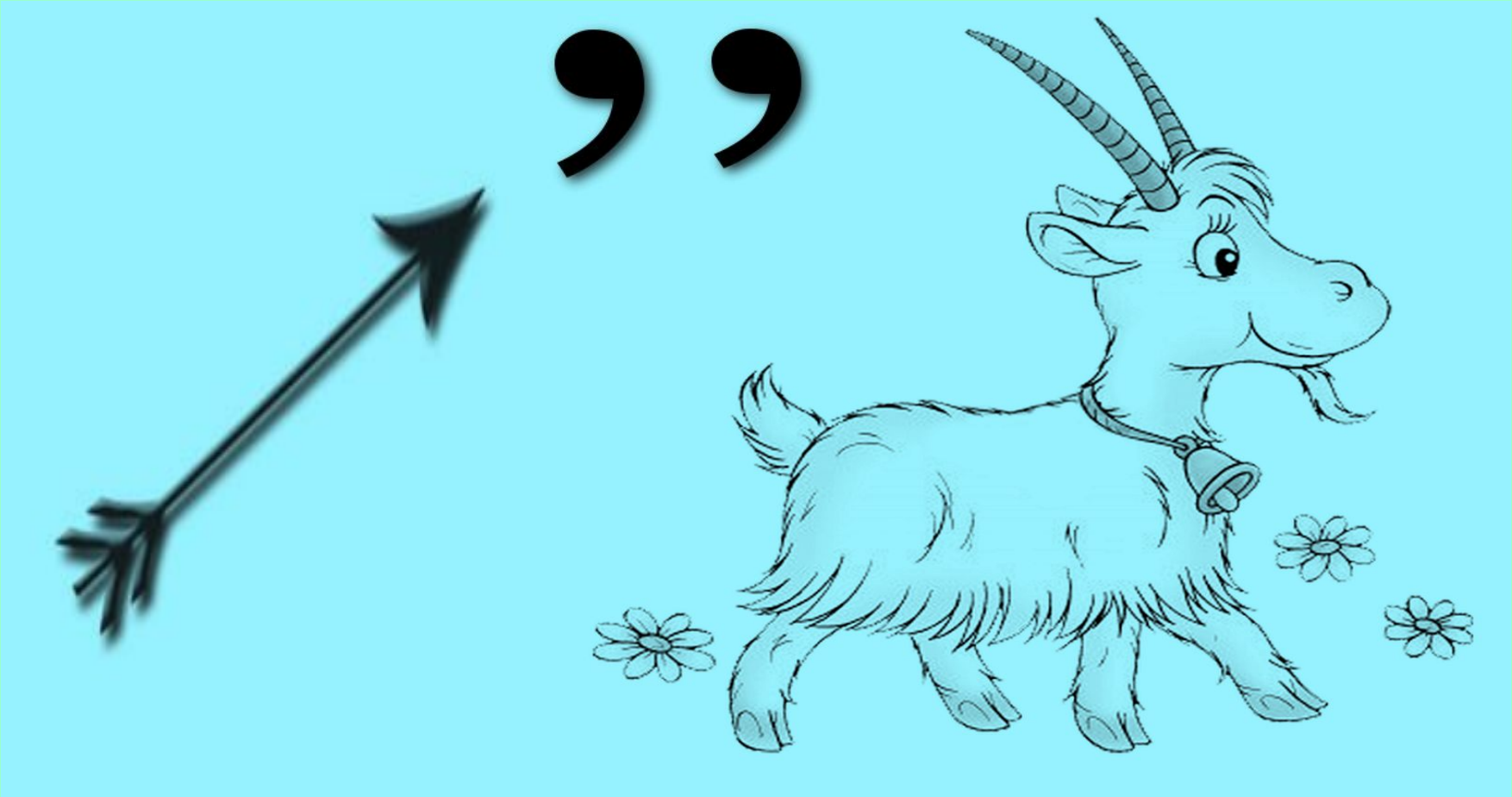

СТРЕКОЗА

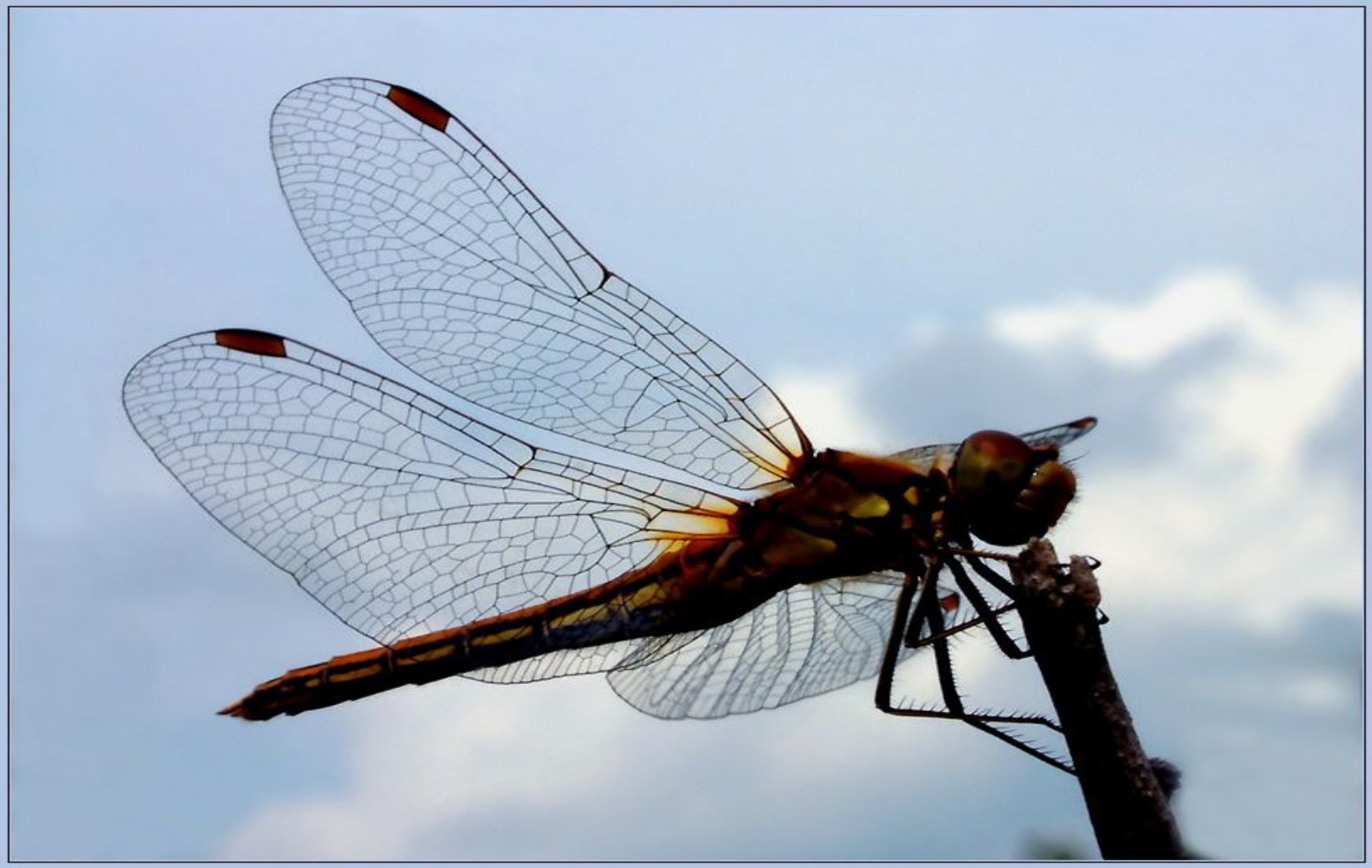

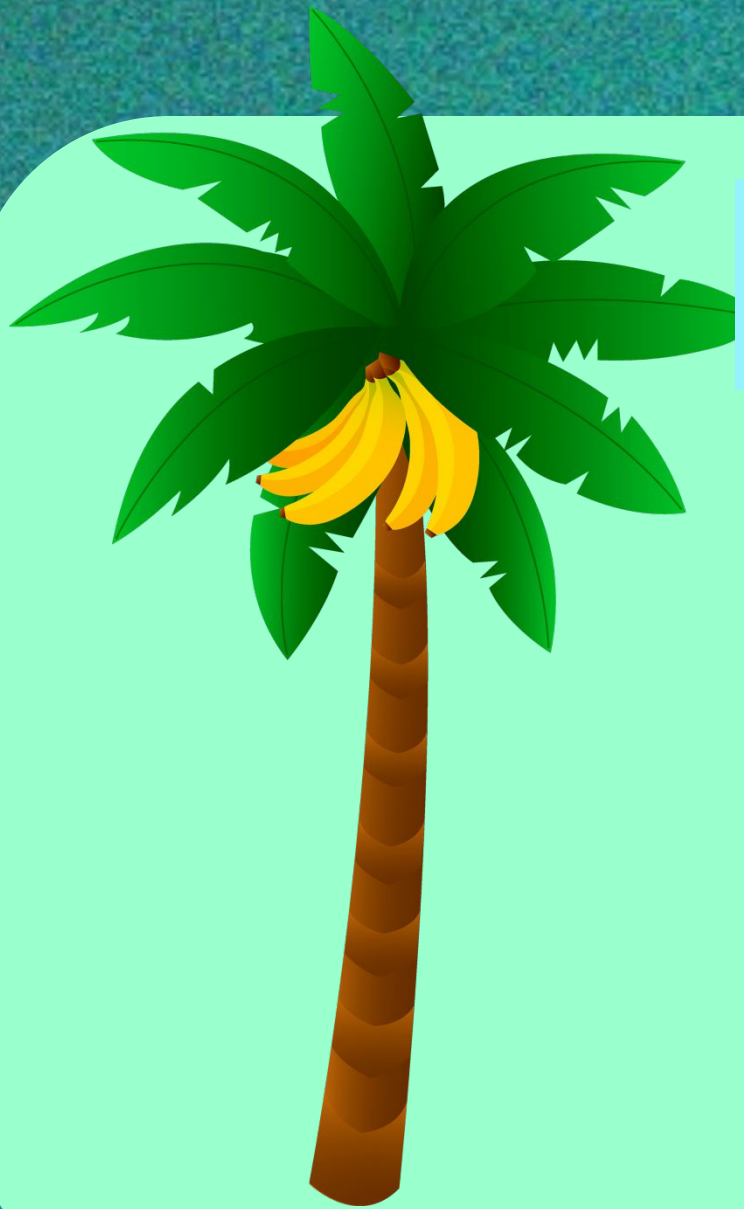

,,

Ц

ы

ПАЛЬЦЫ

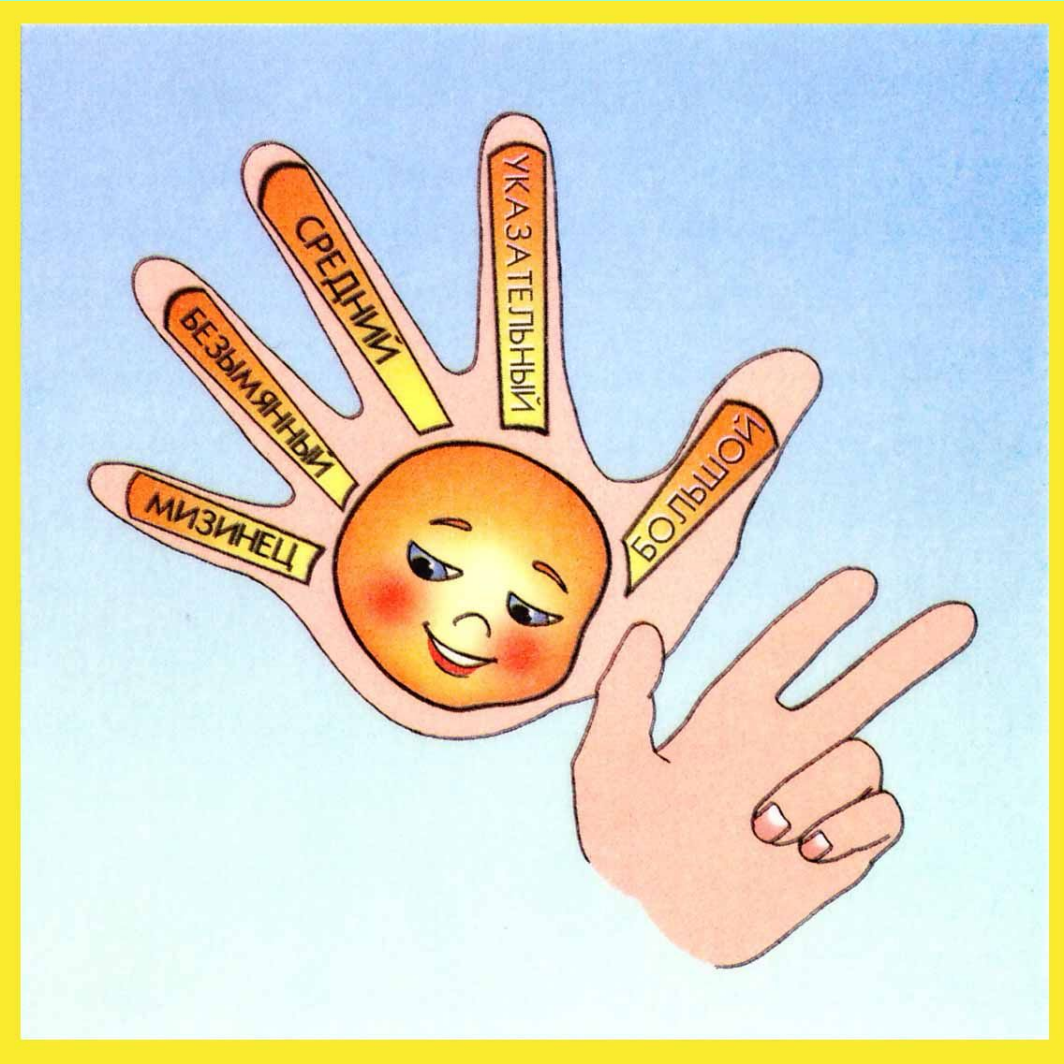

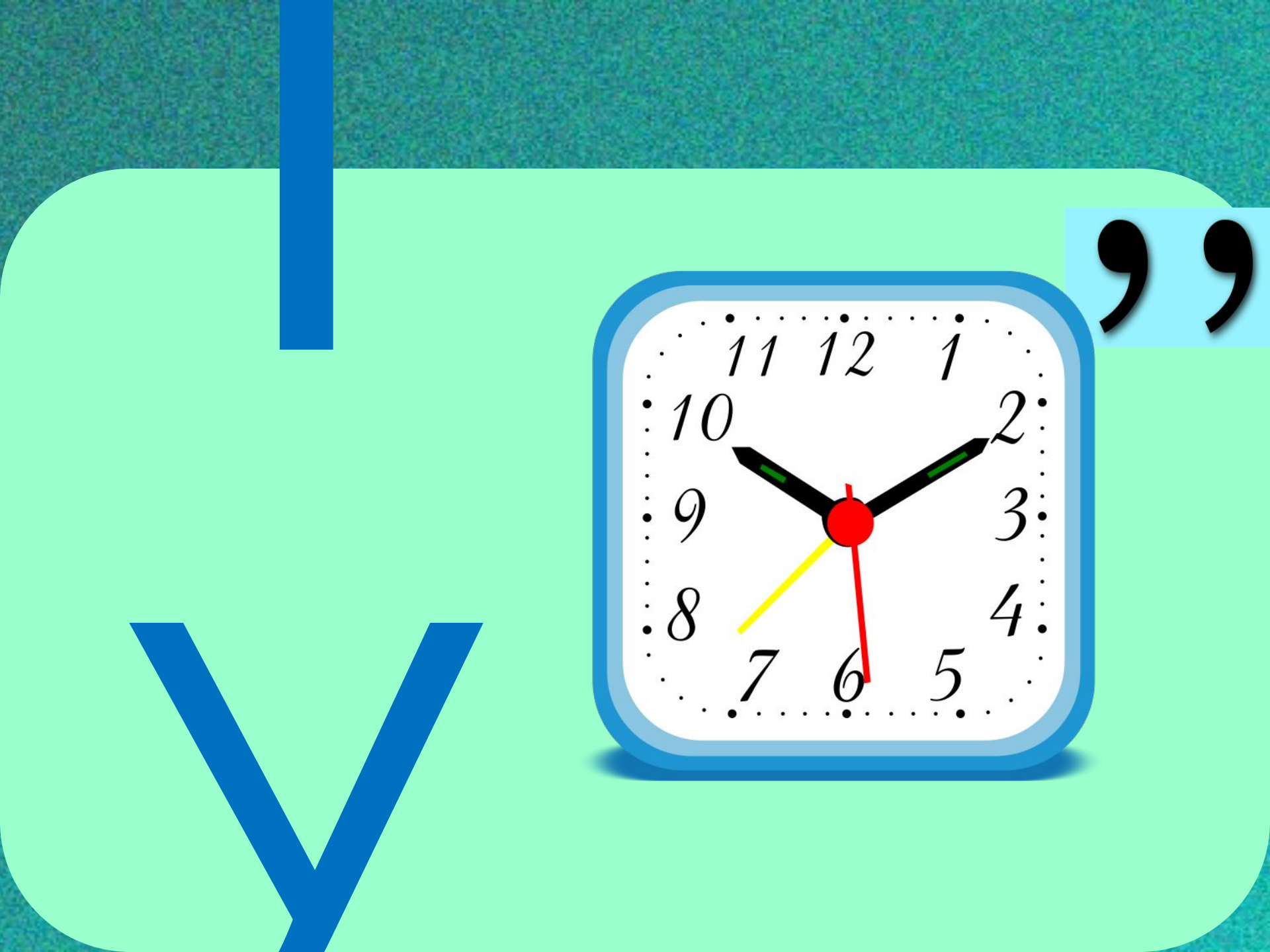
Y

ТУЧА

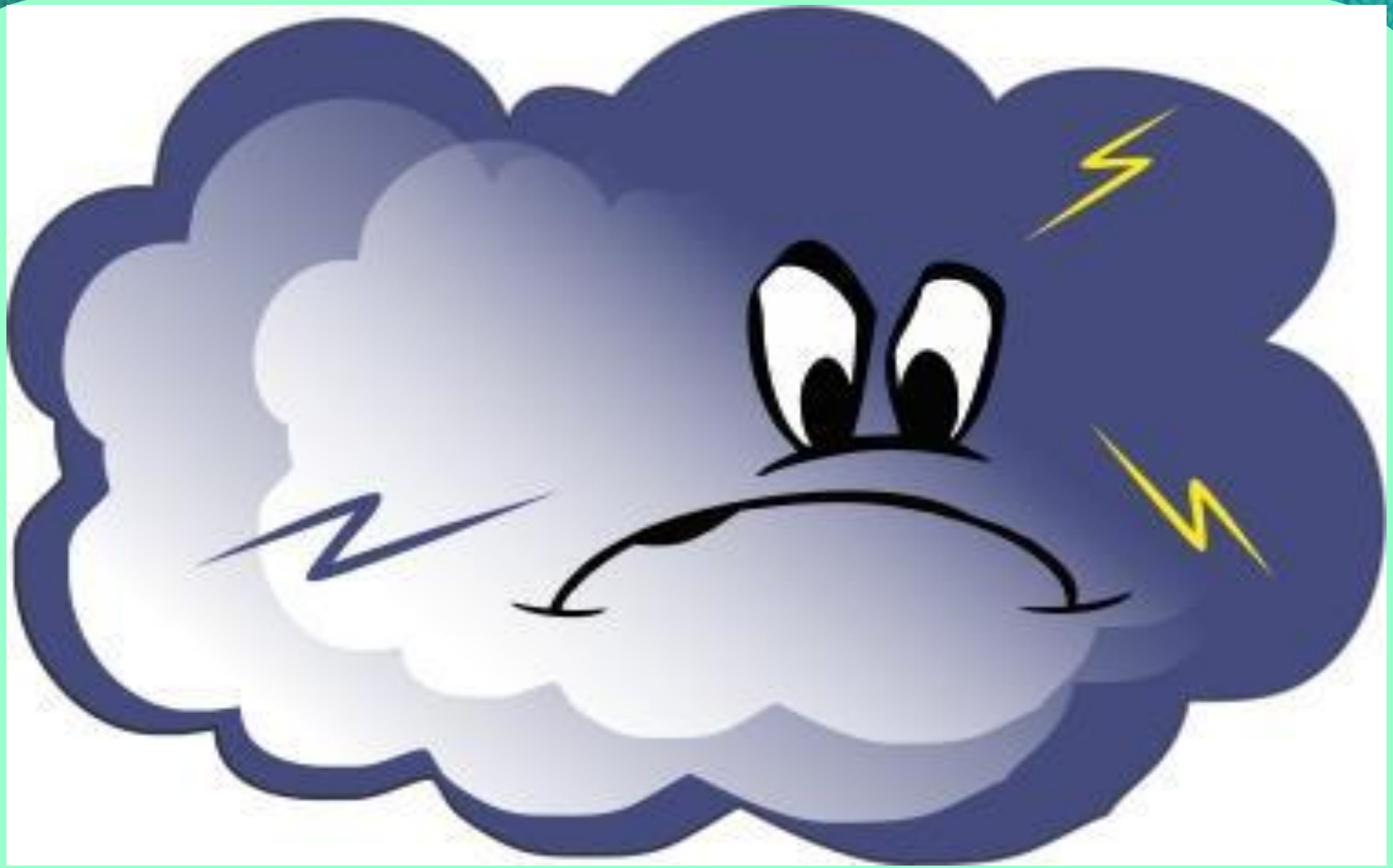

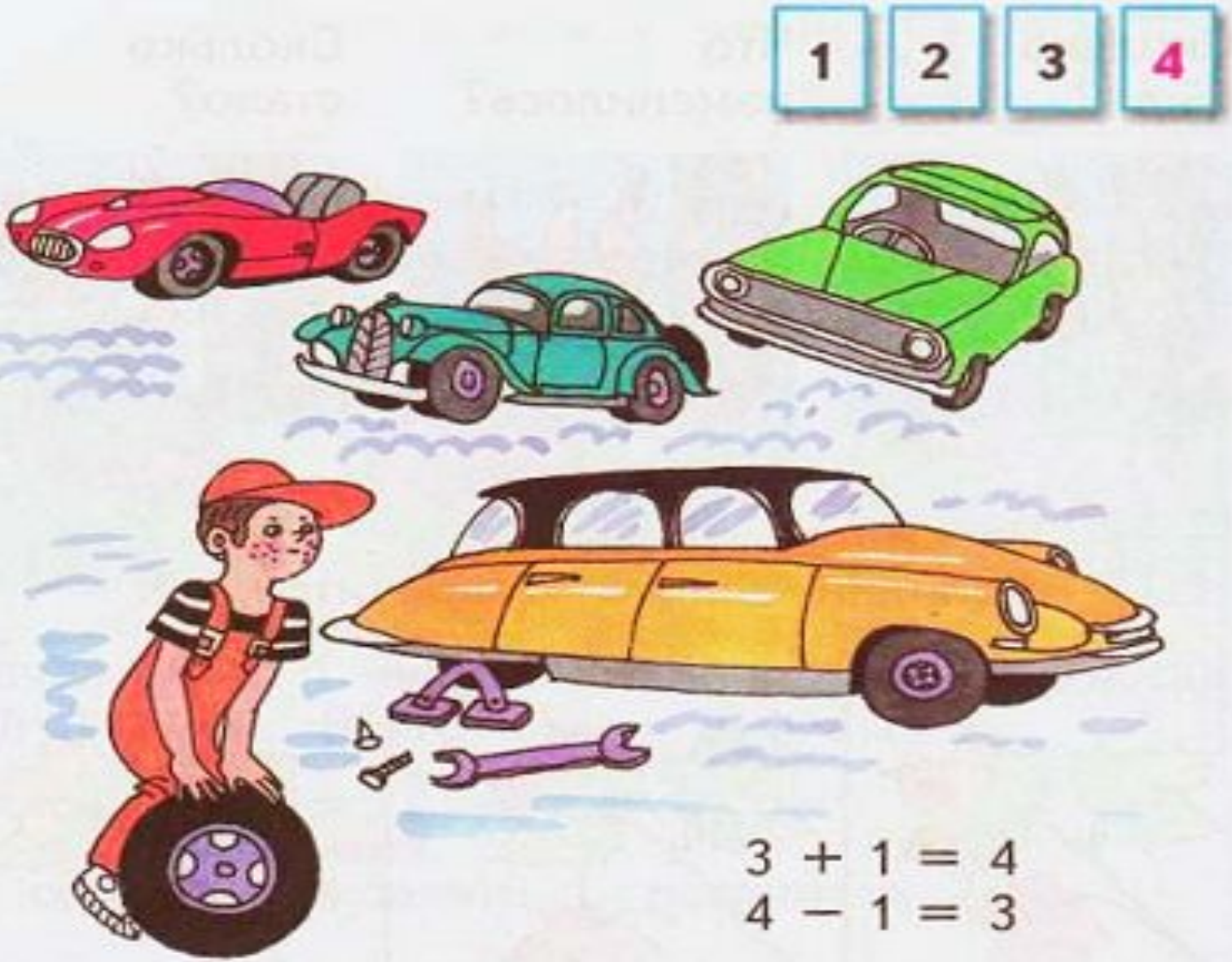

$3 + 1 = 4$

$4 - 1 = 3$

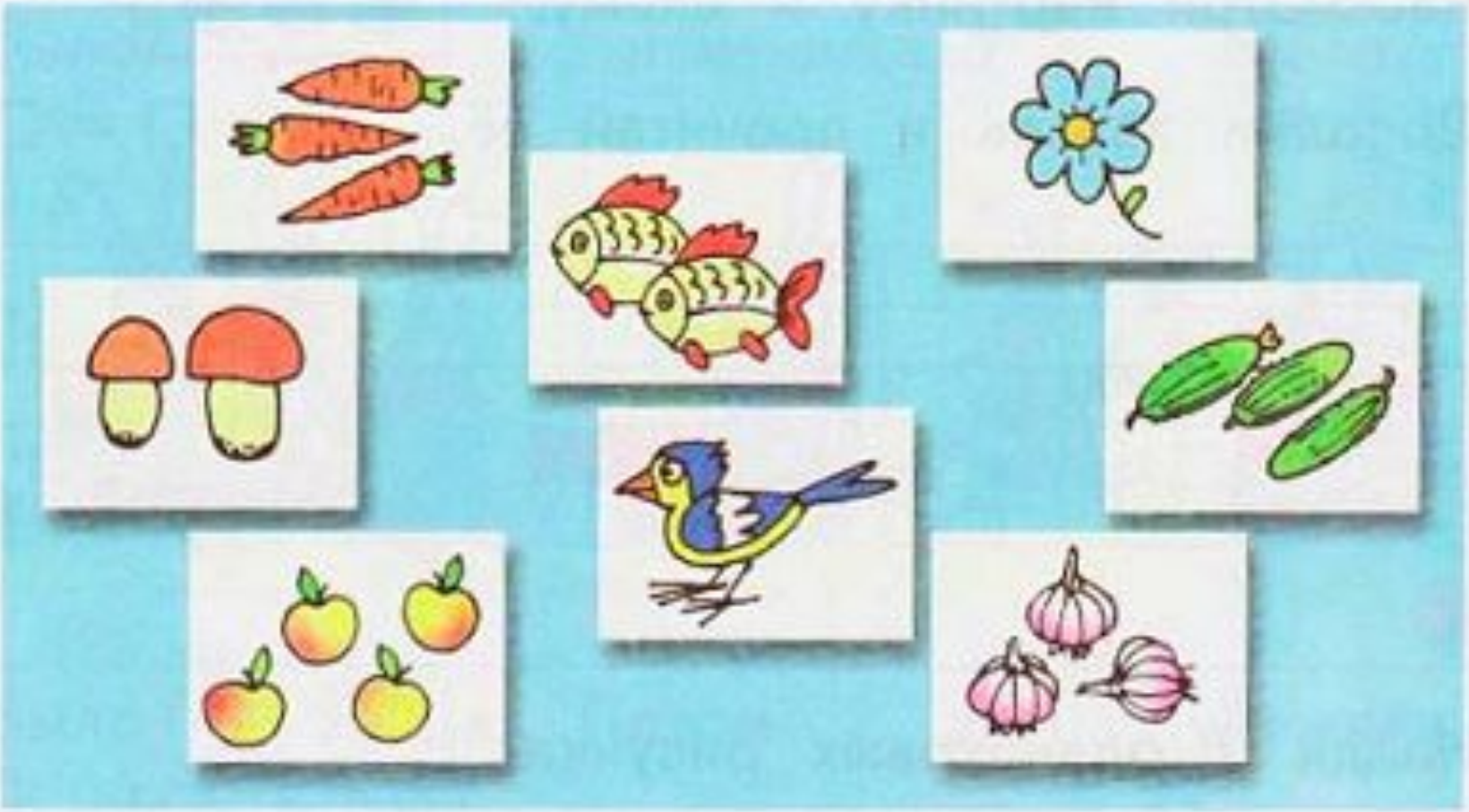

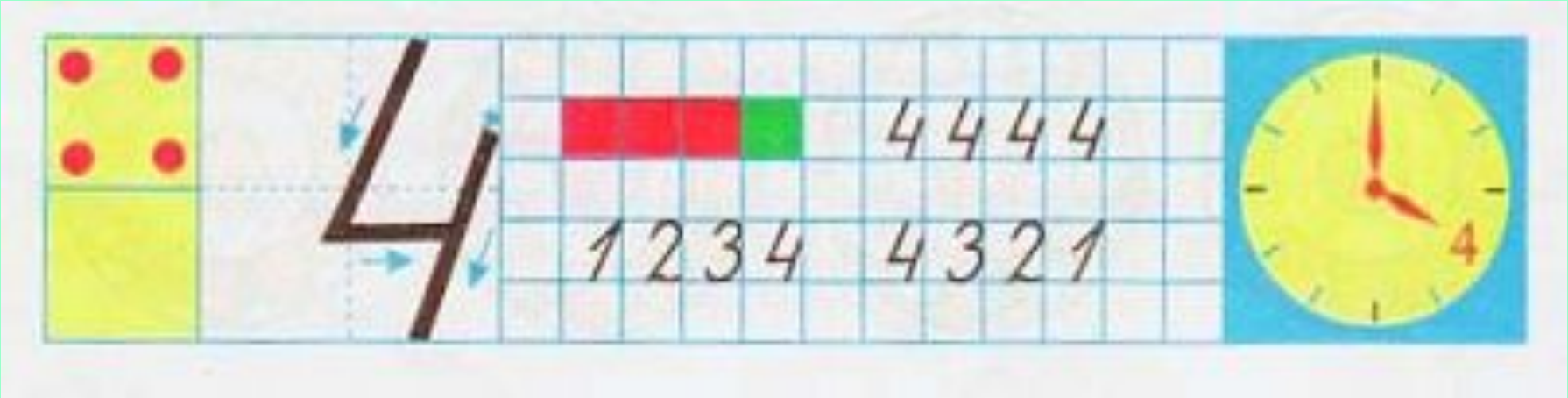

О чём можно сказать *один? два? три? четыре?*

О чём можно сказать *один? два? три? четыре?*

4
4444
1234 4321
4

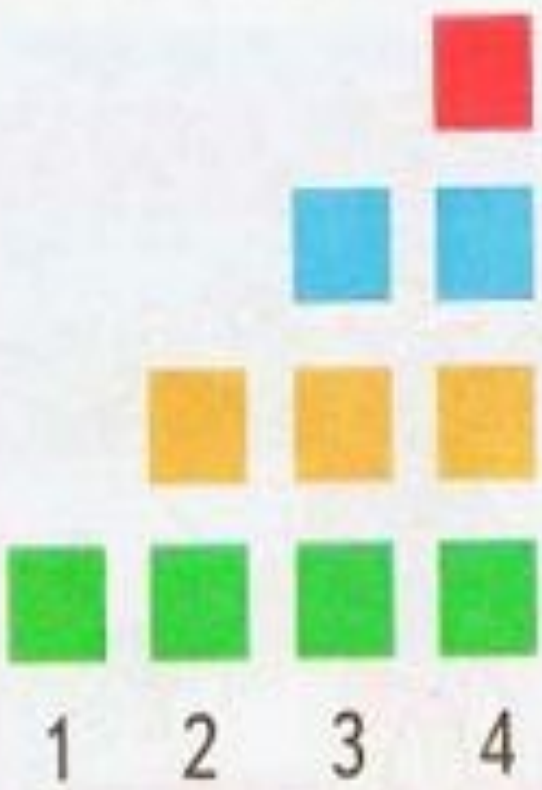

Что больше, а что меньше:

1 или 2?

2 или 3?

3 или 4?

4 или 2?

4 или 3?

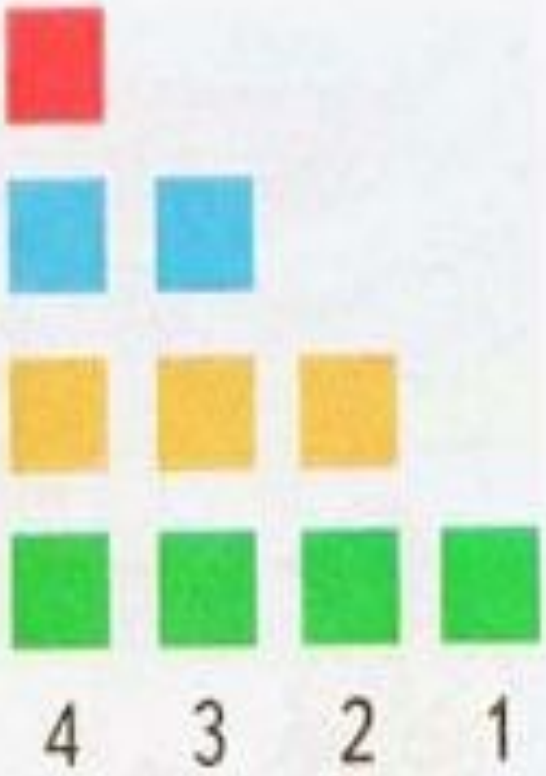

Рассмотри картинки и скажи, какая запись подходит к каждой из них.

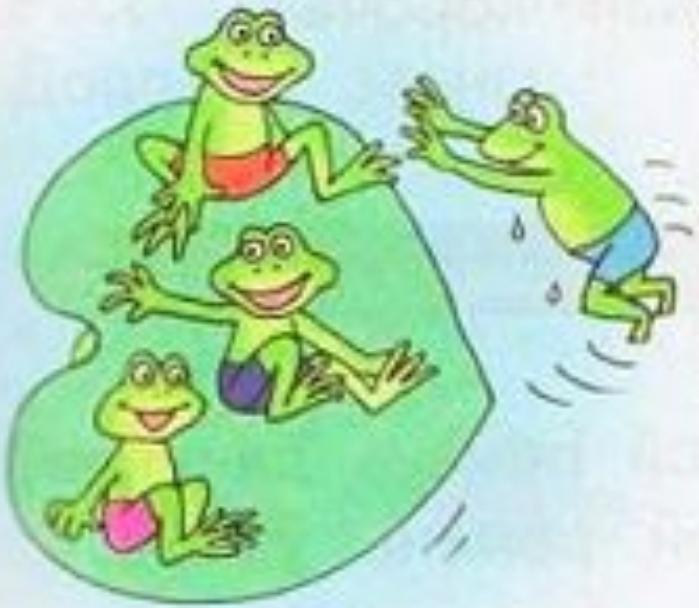

$3 - 1 = 2$

$4 - 1 = 3$

$3 + 1 = 4$

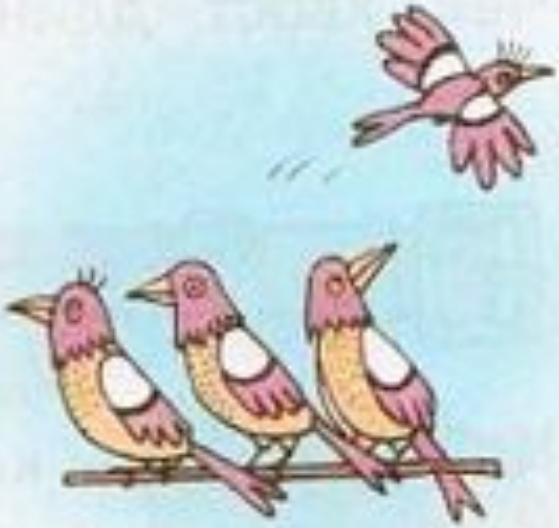