Решу ВПР: геометрические построения(часть 1)

ТП«Анимированная сорбонка с удалением»

Иванова Нина Николаевна
учитель математики МОУ «СОШ»
с. Большелуг Корткеросский район
Республика Коми

2019 г.

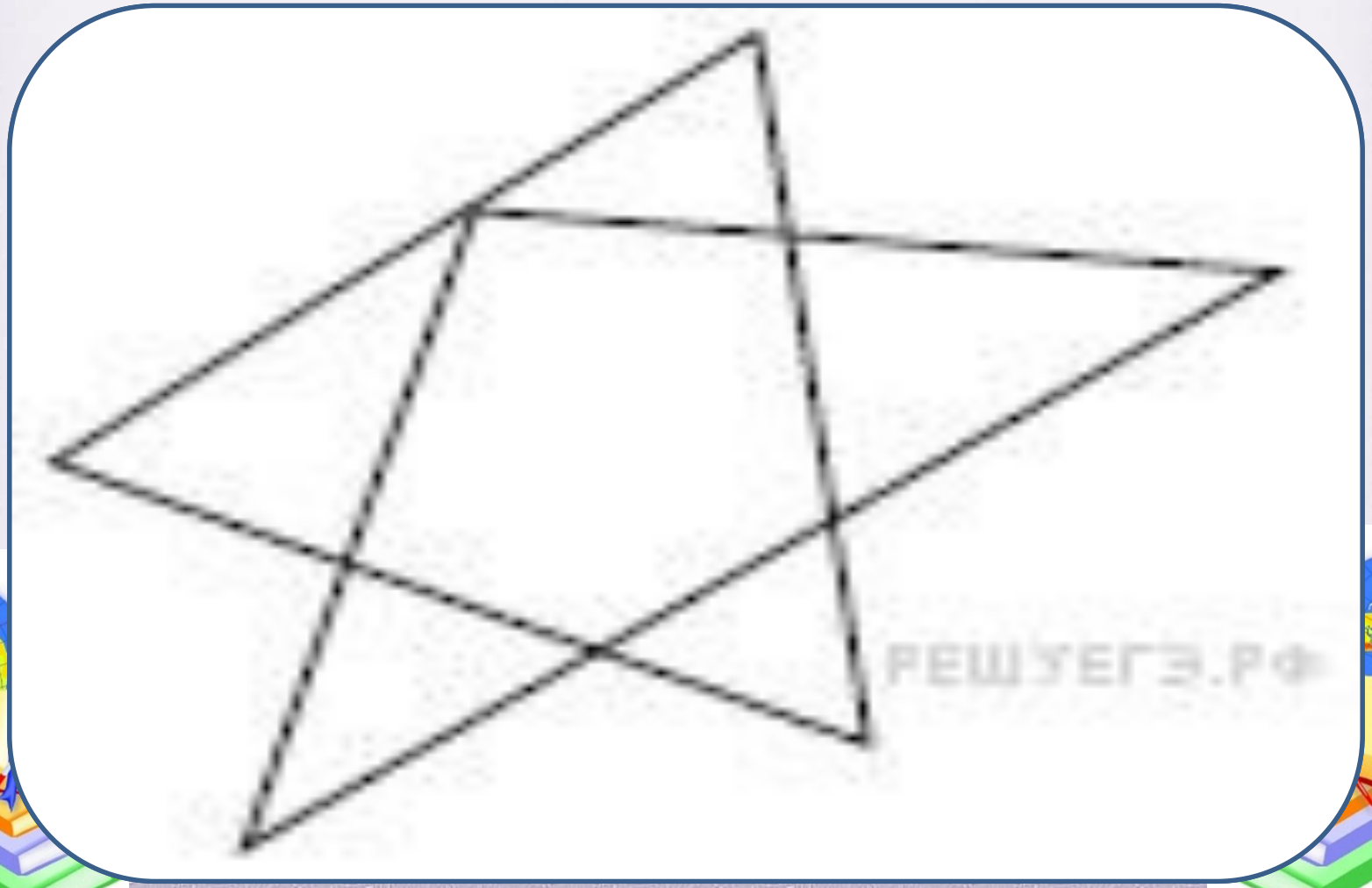

На рис. 1 изображены два треугольника. Они разбивают плоскость на четыре части. На свободном поле справа, обозначенном как рис. 2, нарисуйте два треугольника так, чтобы они разбивали плоскость на семь частей.

1

Игральный кубик прокатили по столу. На рисунке изображён след кубика. Отметьте на рисунке место, в котором грань с четырьмя точками соприкасалась со столом.

2

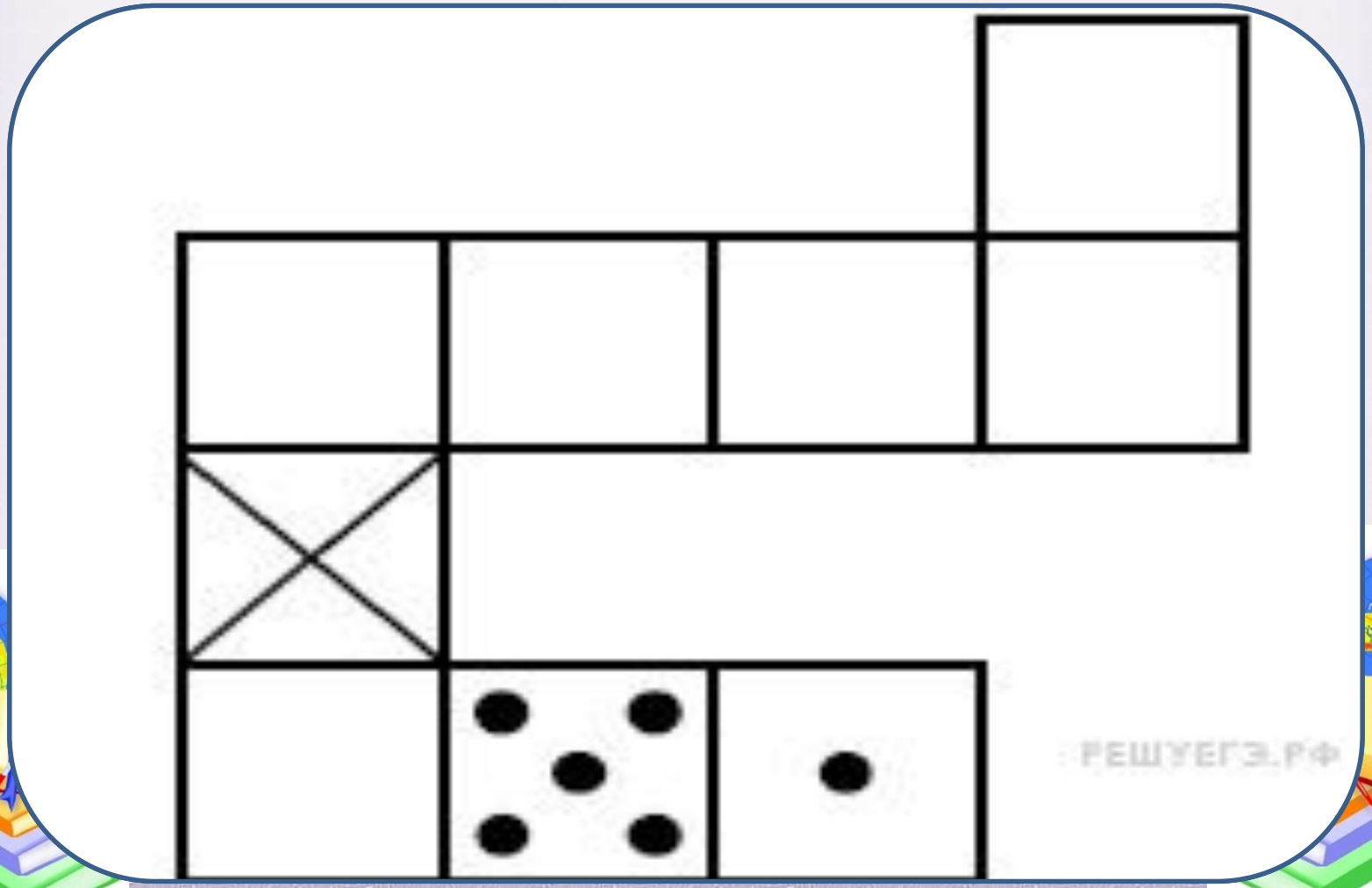

На рис. 1 на клетчатой бумаге изображены фигуры, симметричные относительно изображённой прямой. Нарисуйте на рис. 2 фигуру, симметричную заштрихованной фигуре относительно данной прямой.

3

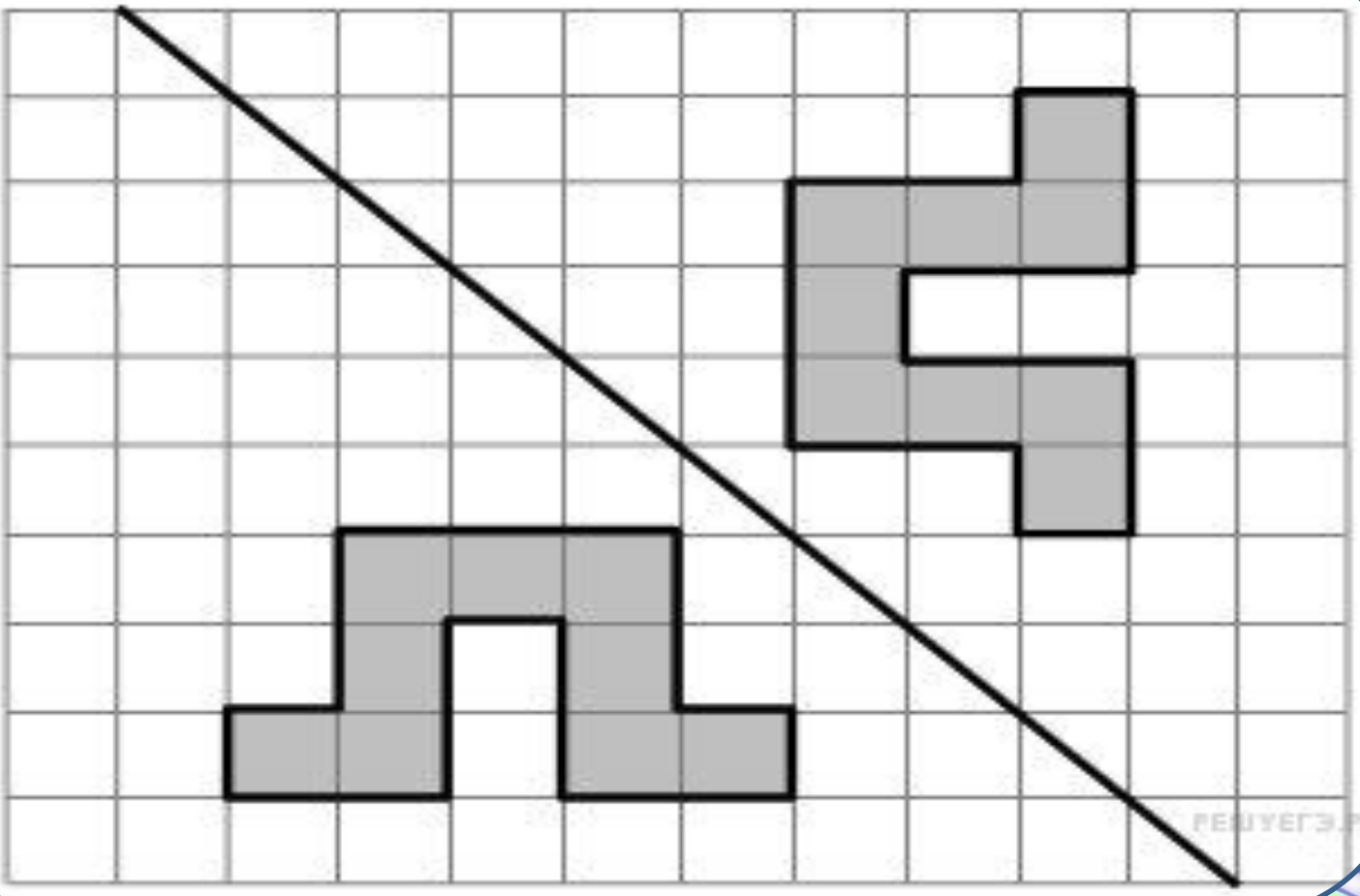

На рис. 1 на клетчатой бумаге изображены фигуры, симметричные относительно изображённой прямой. Нарисуйте на рис. 2 фигуру, симметричную заштрихованной фигуре относительно данной прямой.

4

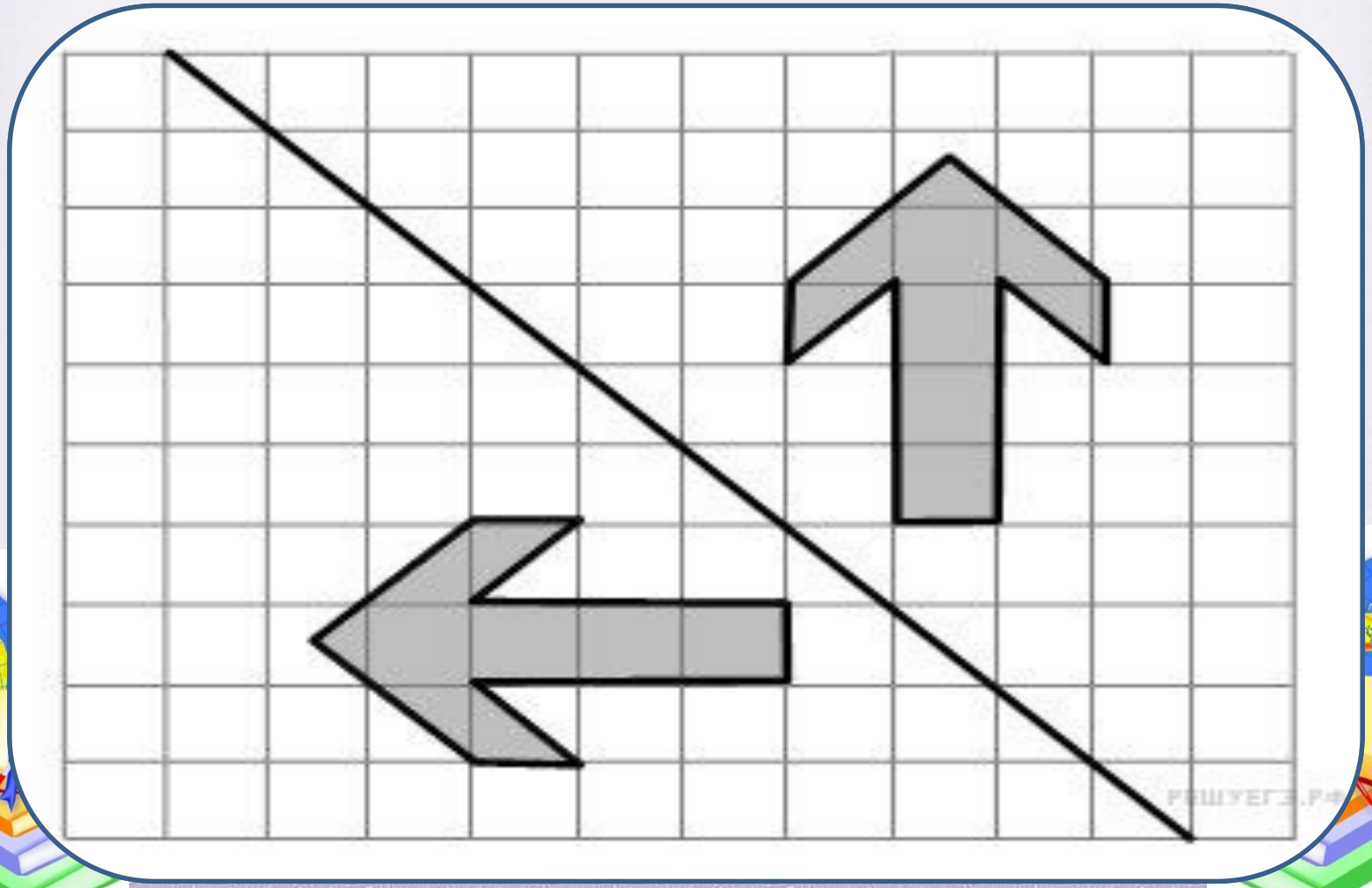

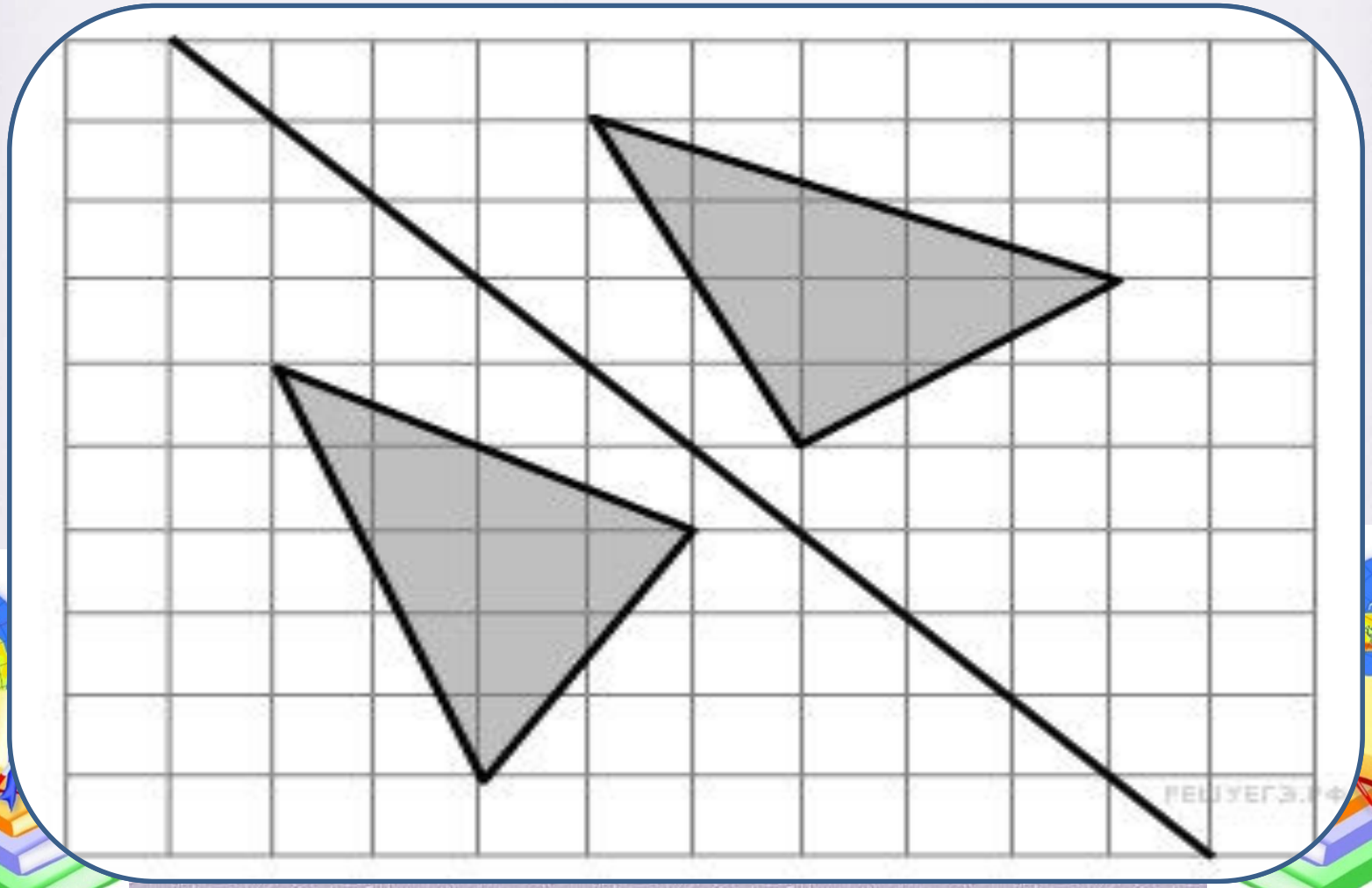

На рис. 1 на клетчатой бумаге изображены фигуры, симметричные относительно изображённой прямой. Нарисуйте на рис. 2 фигуру, симметричную заштрихованной фигуре относительно данной прямой.

5

На рис. 1 на клетчатой бумаге изображены фигуры, симметричные относительно изображённой прямой. Нарисуйте на рис. 2 фигуру, симметричную заштрихованной фигуре относительно данной прямой.

6

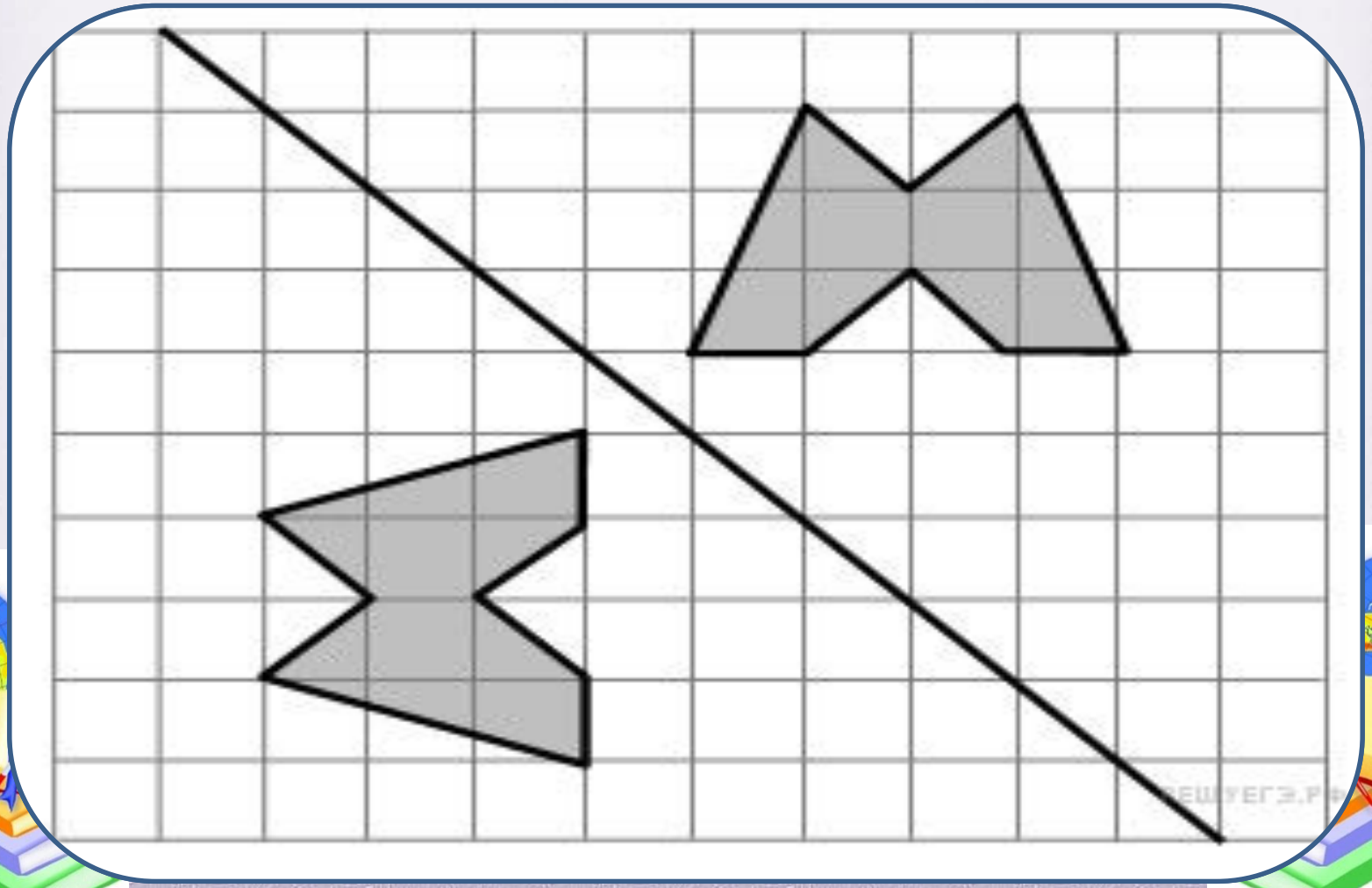

На рис. 1 на клетчатой бумаге изображены фигуры, симметричные относительно изображённой прямой. Нарисуйте на рис. 2 фигуру, симметричную заштрихованной фигуре относительно данной прямой.

7

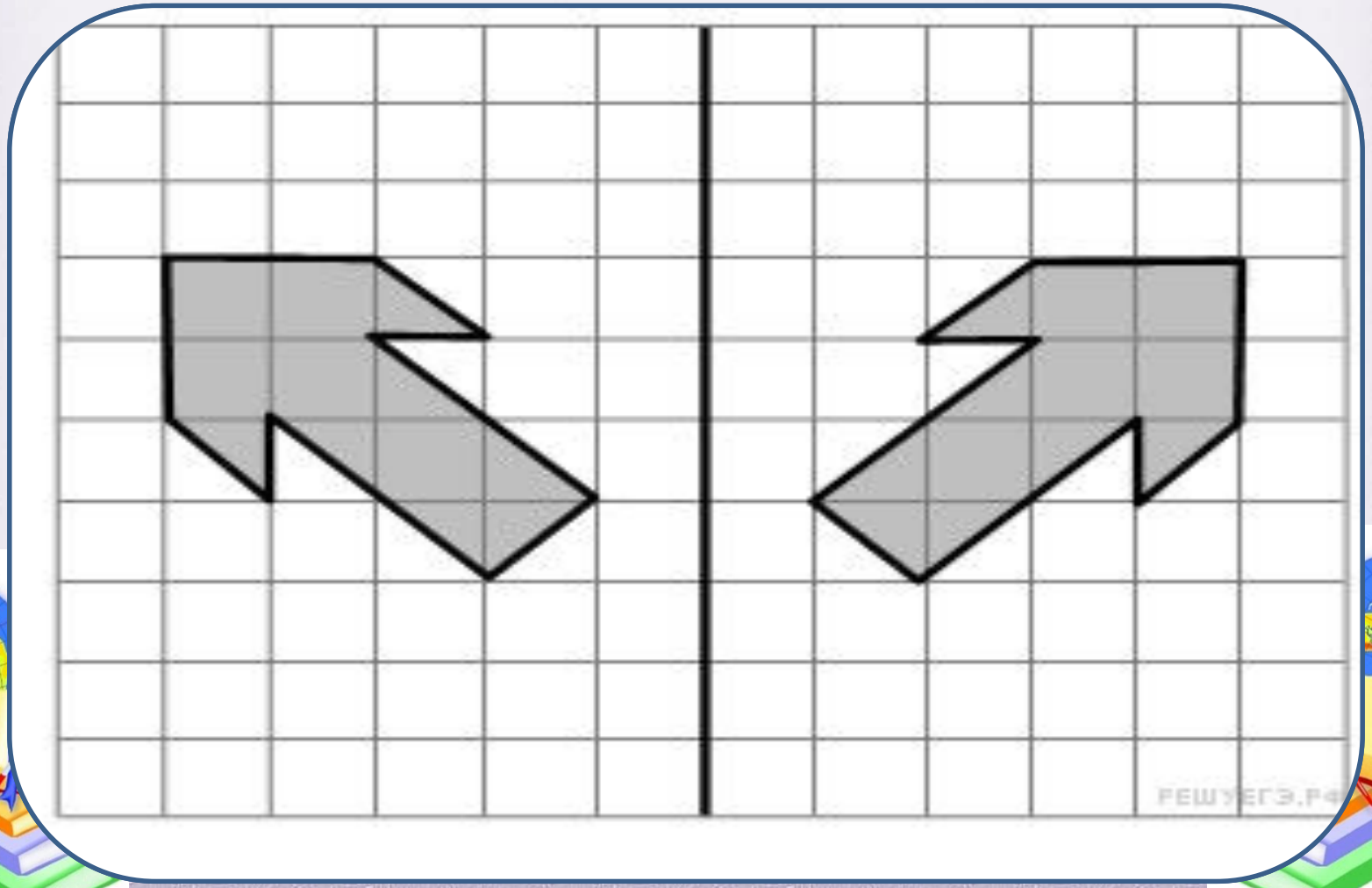

Источники

- http://k36.kn3.net/taringa/6/5/2/1/3/1/4/b2kcarolina/C35.jpg?1043 – фон
- http://gif-kartinki.ru/ramki/ramki-shkola_04.png
- http://arz-school2.ru/images/news/olimpiady.jpg
- Шаблон Елены Владимировны Щербаковой https://easyen.ru/load/shablony_prezentacij/shkola_obrazovanie_1_sentjabrja/shablony_dlja_sozdanija_prezentacij_shkolnyj_mir/507-1-0-62039
- Автора технологического приема Г.О.Аствацатурова http://didaktor.ru/kak-sdelat-sorbonku-bolee-interaktivnoj
- МК №2 Создание анимированной сорбонки с удалением
- *«Решу ВПР»: математика – 6. ВПР - 2019: задания, ответы, решения. Обучающая система Дмитрия Гущина https://math6-vpr.sdamgia.ru/test?theme=1*
- Математика 6 класс : учебник для учащихся общеобразовательных учреждений / Н. Я. Виленкин, В. И. Жохов, А. С. Чесноков, С. И. Шварцбурд. - 31-е издание 2013-2017г

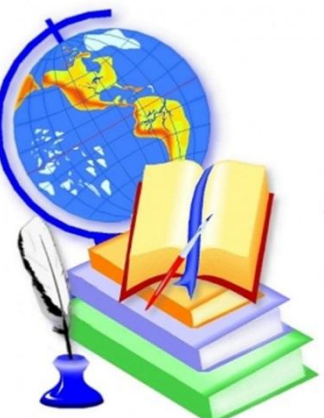

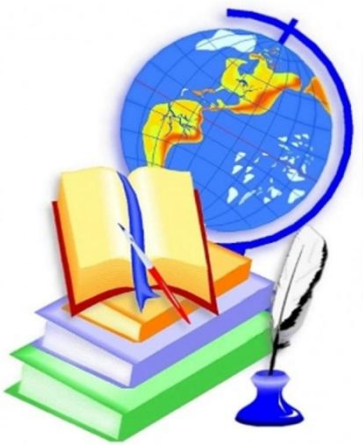