Урок математики по теме «Окружность и круг»

По учебнику «Математика.5 класс. Н.Я. Виленкин и др.»

Подготовила учитель математики
МБОУ МБОУ «ОО Сорокинская школа»
Сорокина Е.Н.

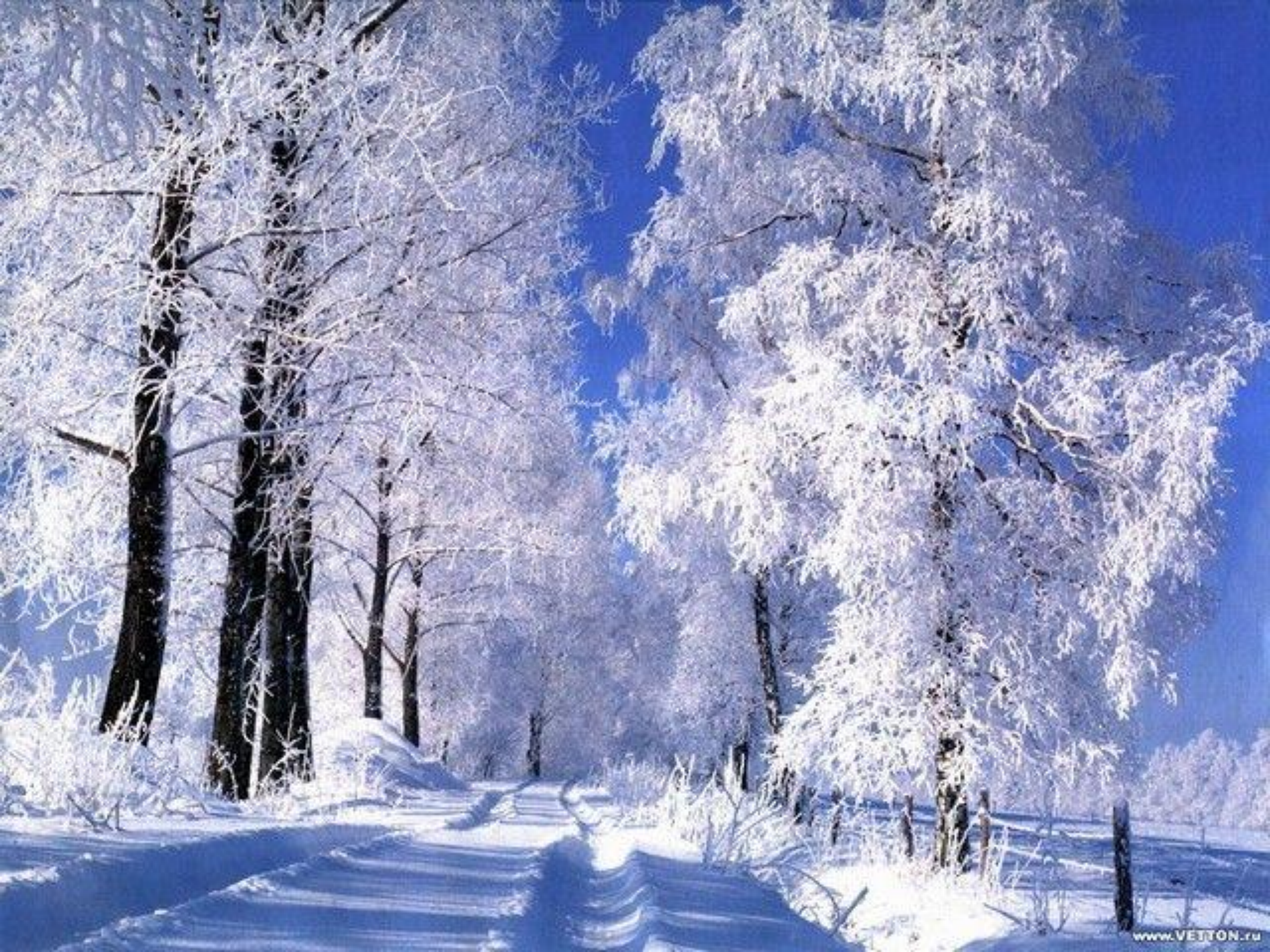
www.VETTON.ru

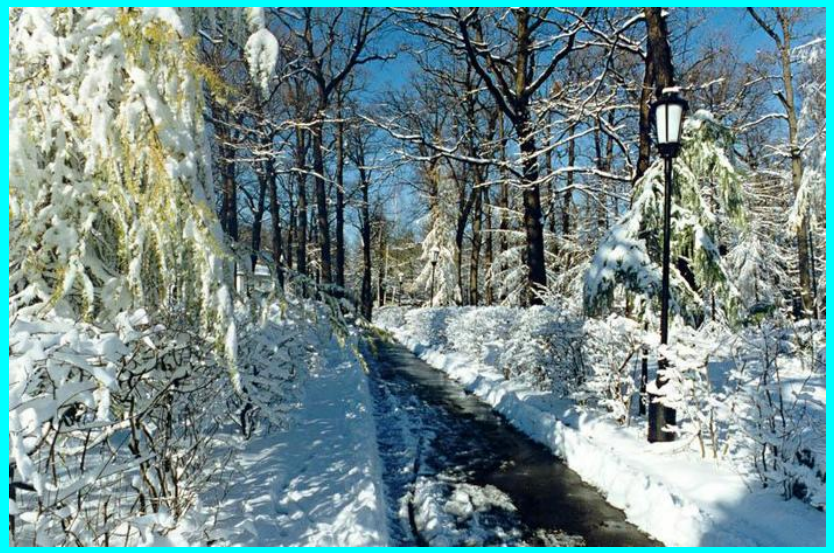

15 км = 15 000 м

От снега была очищена дорога длиной 15 км.

Сколько м дороги стало доступно для движения?

10 000 м² = 1 га

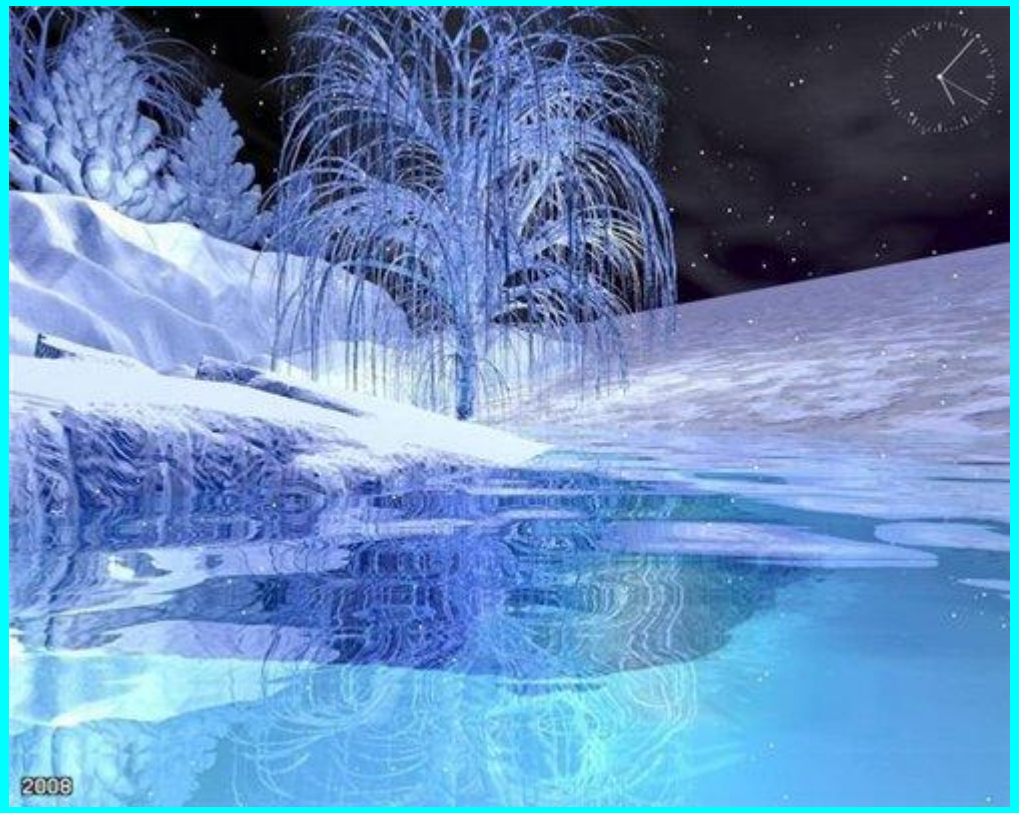

Площадь поверхности озера 10 000 м².

Выразите в га площадь, покрытую льдом, если озеро замерзло полностью.

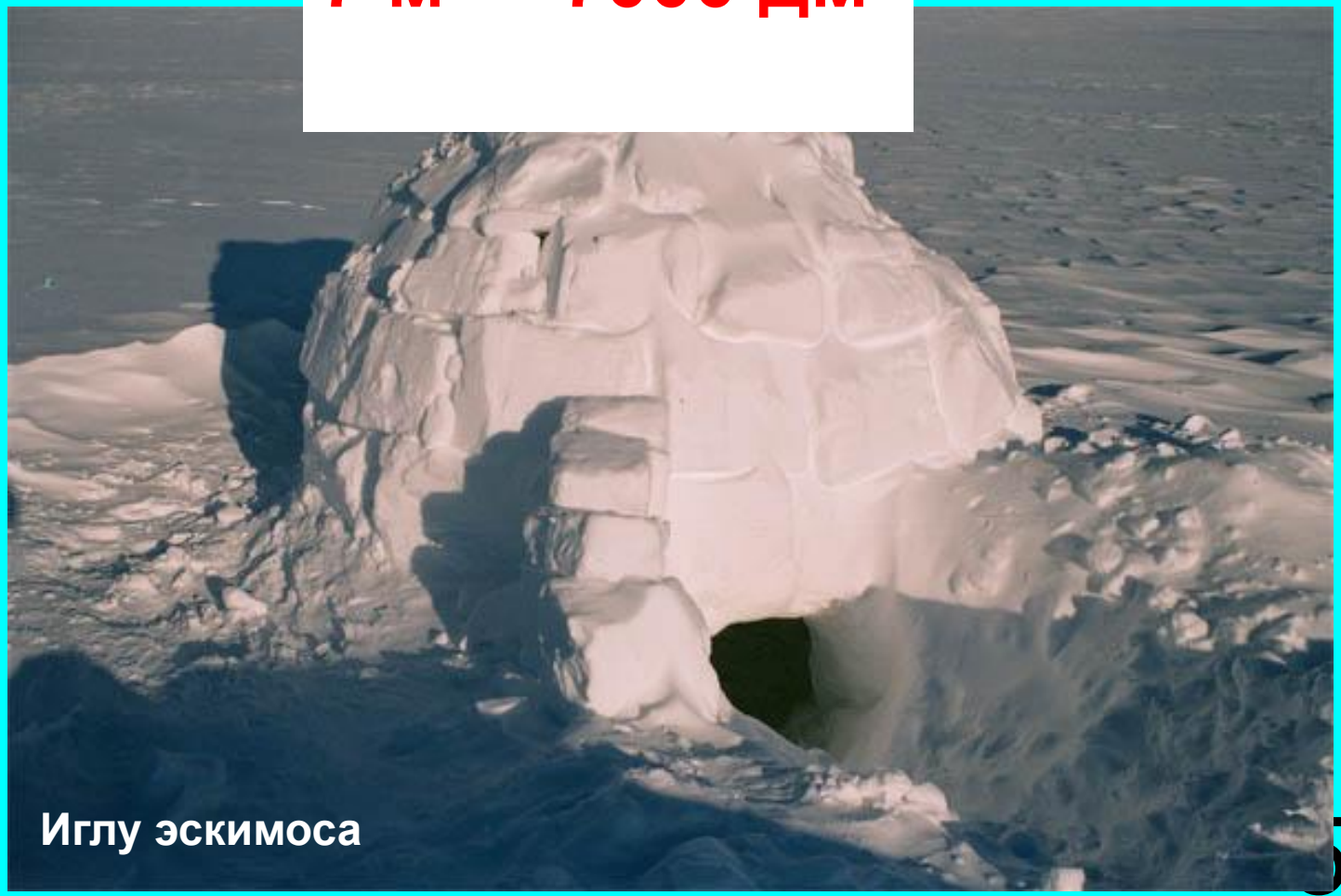

На постройку своего жилища эскимосу потребовалось 7 м³ снега.
Сколько кубических дециметров снега он использовал?

7 м³ = 7000 дм³

6 , 12 , 16, 9 , 7

6 , 7 , 9 , 12 , 16, **21**

(+) 1 2 3 4 5

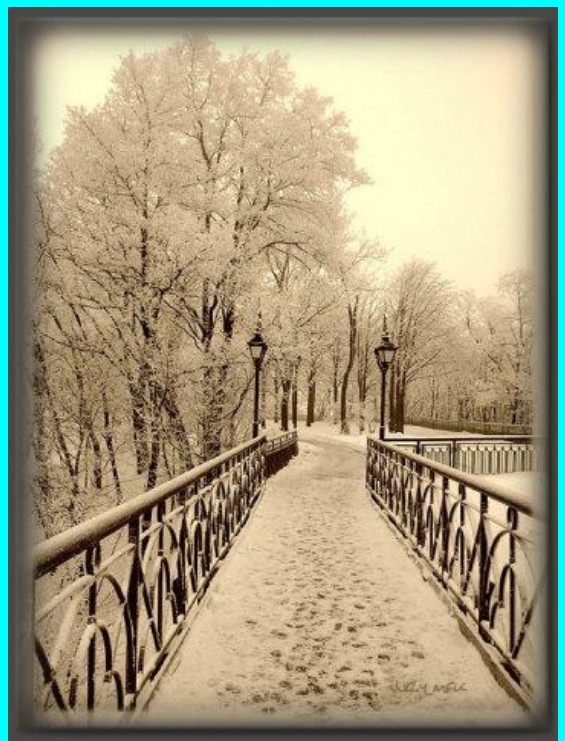

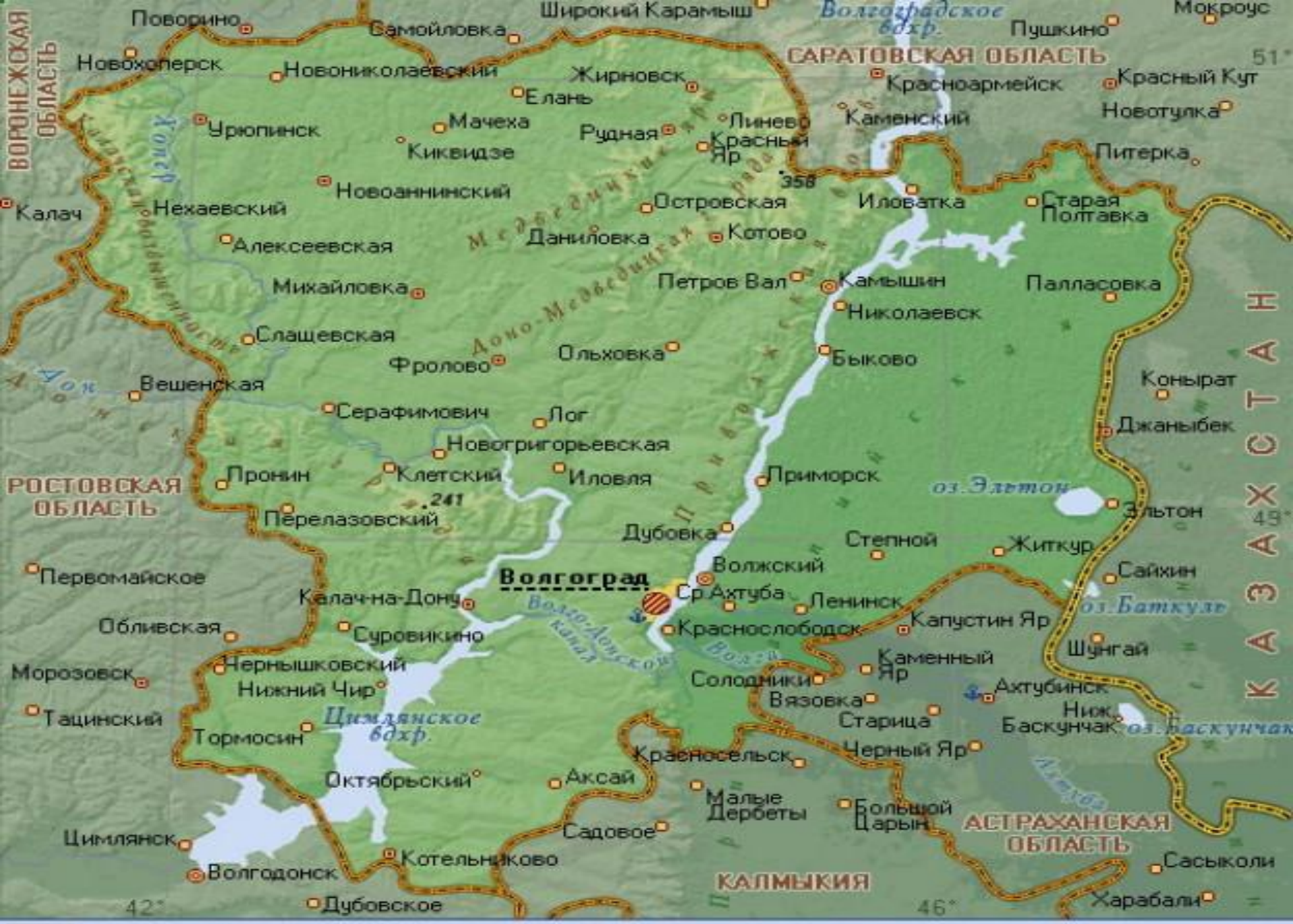

ВОЛГОГРАДСКАЯ ОБЛАСТЬ

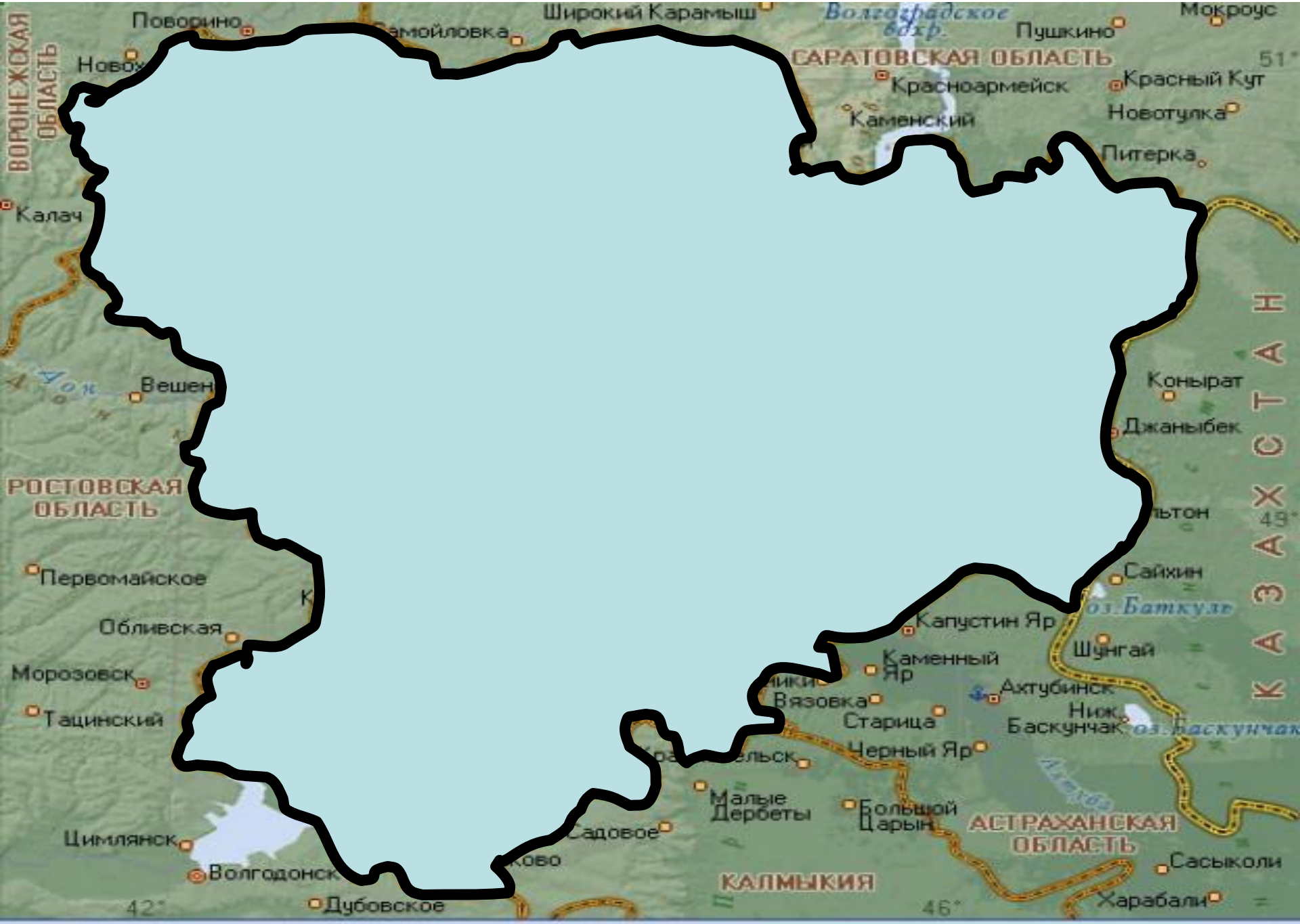

Волгоградская область

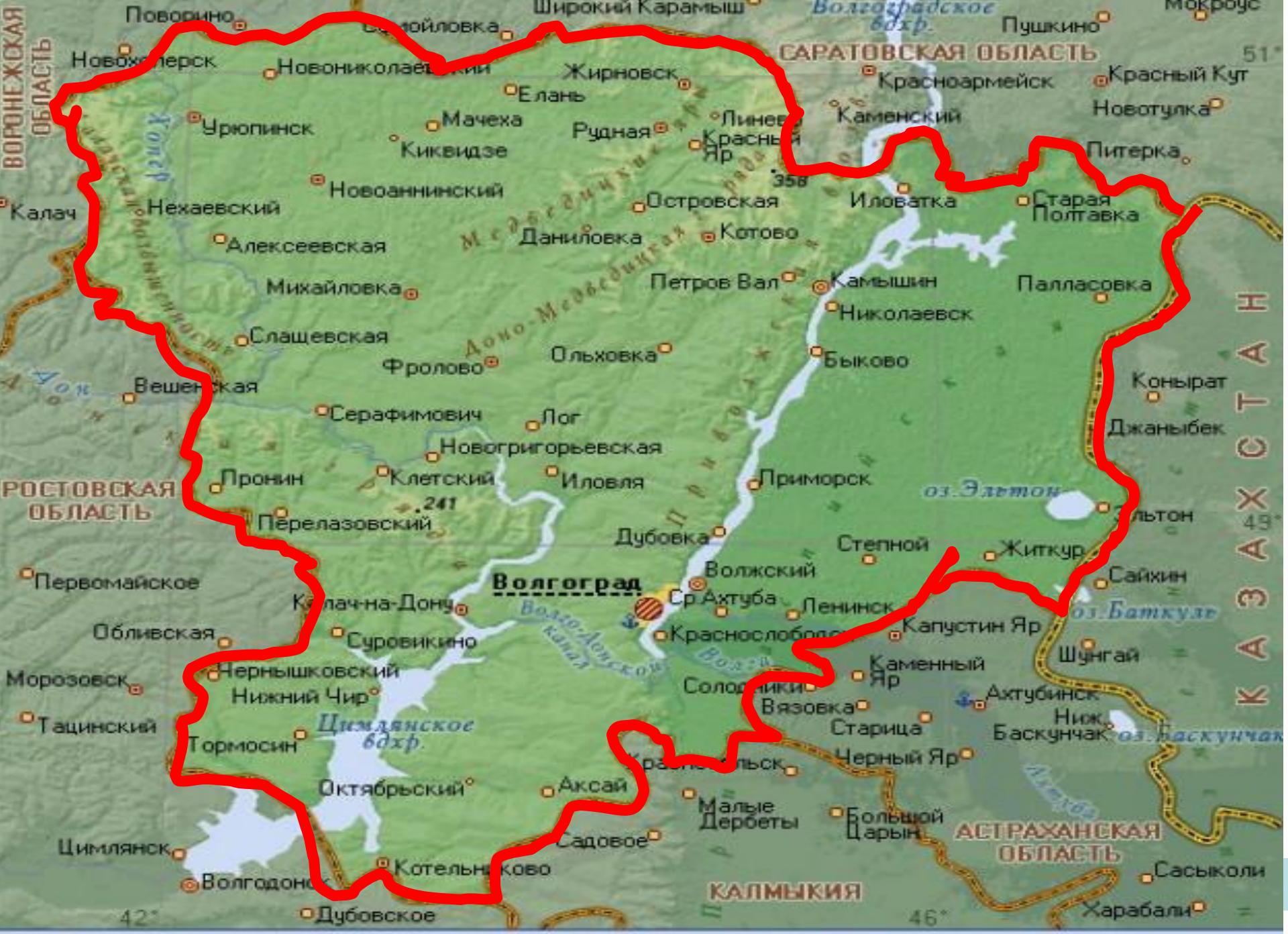
ВОРОНЕЖСКАЯ ОБЛАСТЬ
САРАТОВСКАЯ ОБЛАСТЬ
РОСТОВСКАЯ ОБЛАСТЬ
АСТРАХАНСКАЯ ОБЛАСТЬ
КАЗАХСТАН
КАЛМЫКИЯ
Волгоградское вдхр.
Цимлянское вдхр.
Волго-Донской канал
оз. Эльтон
оз. Баскунчак
оз. Баткуле
Волгоград
Ср.Ахтуба
Ленинск
Красноармейск
Красный Кут
Новотулка
Каменский
Питерка
Иловатка
Старая Полтавка
Палласовка
Николаевск
Камышин
Быково
Конырат
Джаныбек
Приморск
Степной
Житкур
Сайхин
Ахтубинск
Капустин Яр
Шунгай
Каменный Яр
Вязовка
Старица
Черный Яр
Большой Царын
Малые Дербеты
Красный Яр
Лиман
Рудная
Елань
Жирновск
Мачеха
Киквидзе
Урюпинск
Новоаннинский
Нехаевский
Алексеевская
Михайловка
Слащевская
Фролово
Ольховка
Даниловка
Котово
Островская
Петров Вал
Серафимович
Лог
Новогригорьевская
Клетский
Иловля
Пронин
Перелазовский
Дубовка
Волжский
Калач-на-Дону
Суровикино
Чернышковский
Нижний Чир
Тормосин
Октябрьский
Аксай
Садовое
Котельниково
Дубовское
Цимлянск
Волгодонск
Морозовск
Тацинский
Обливская
Первомайское
Калач
Вешенская
Широкий Карамыш
Пушкино
Мокроус
Поворино
Новохопёрск
Новониколаевский
Донской
Медведицкая
Доно-Медведицкая
Дон
241
358
0 50 100 200 км
ВОЛГОГРАДСКАЯ ОБЛАСТЬ

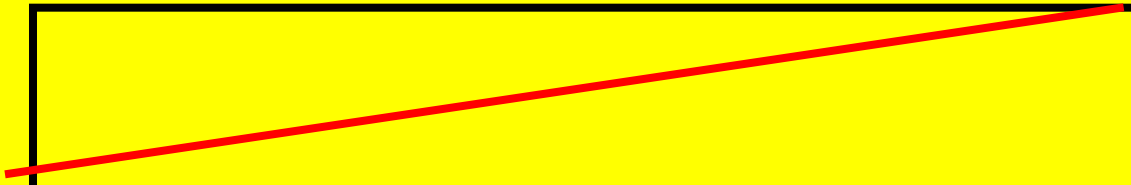

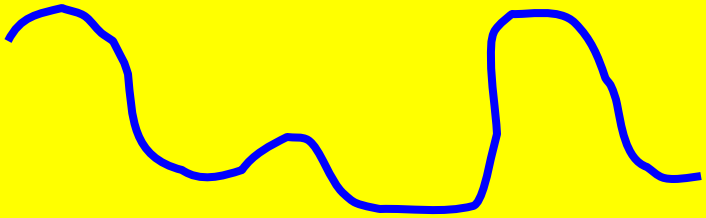

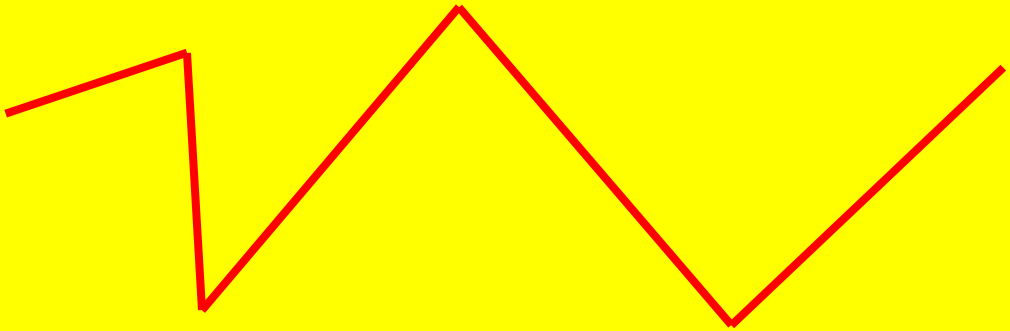

Как называют эти линии?

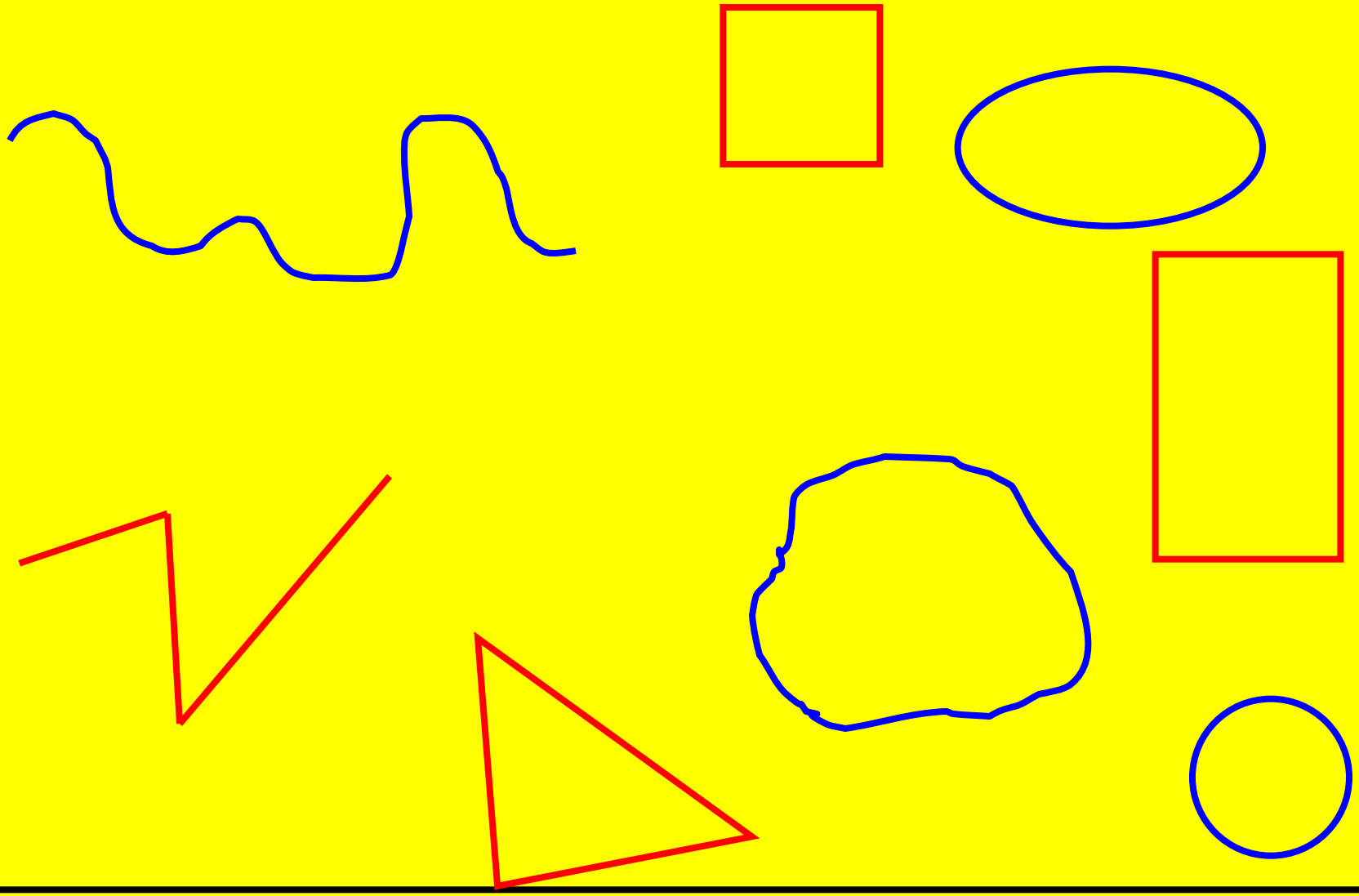

Что общего у синих фигур?

Кривые

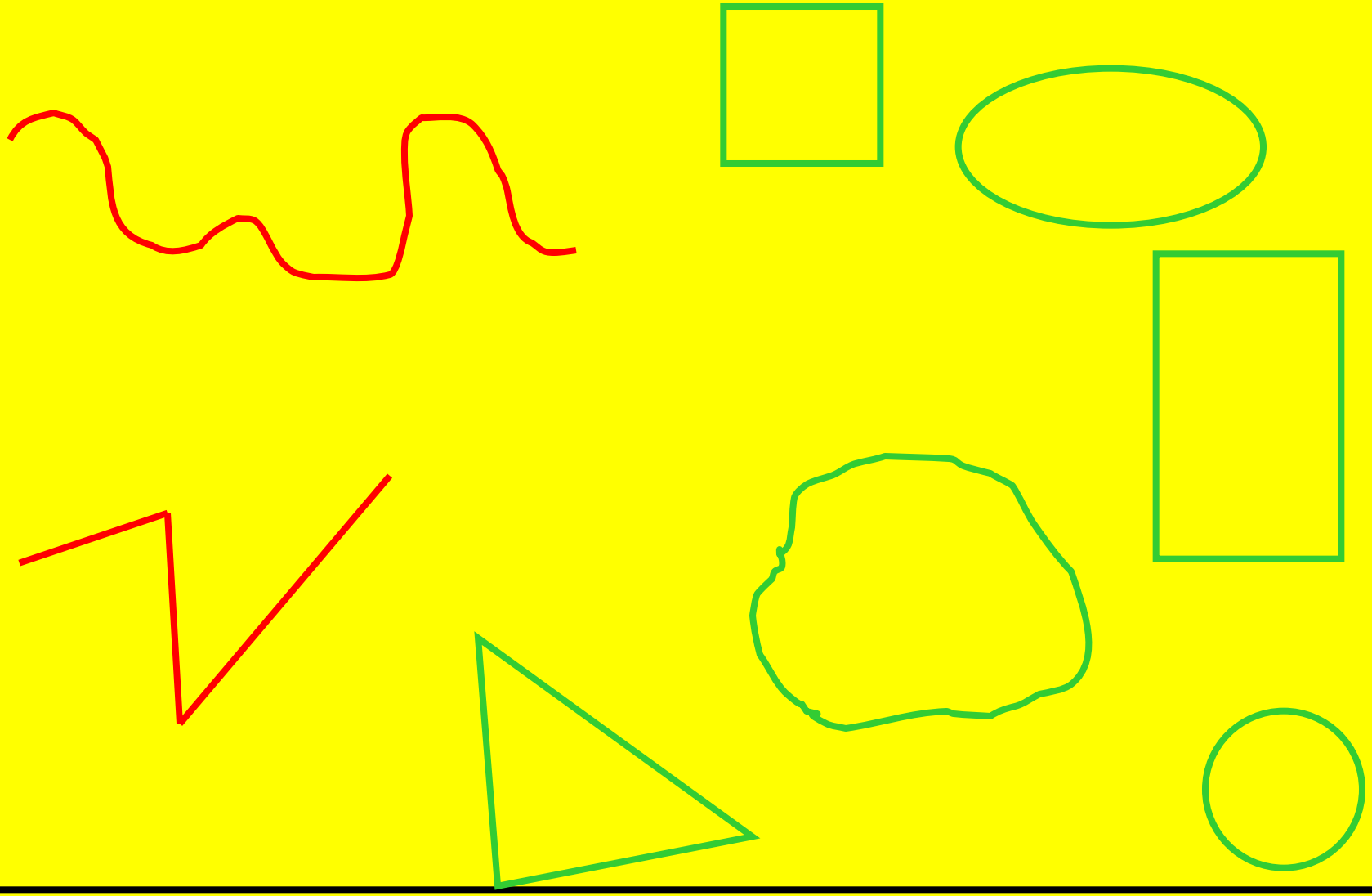

Что общего у зеленых фигур?

Замкнутые

Какая фигура лишняя и почему?

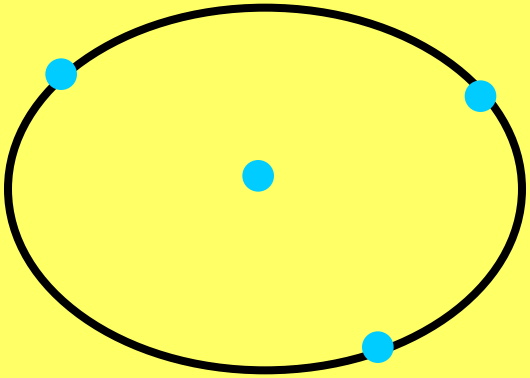

2

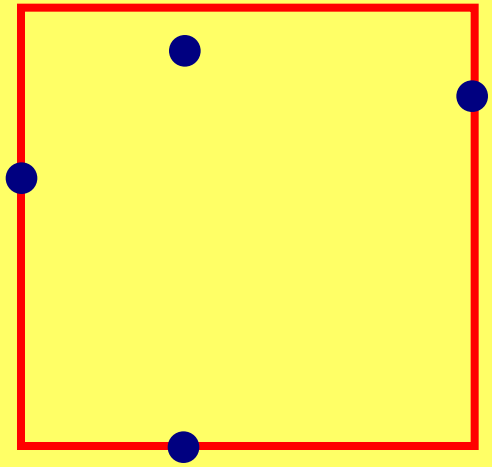

1

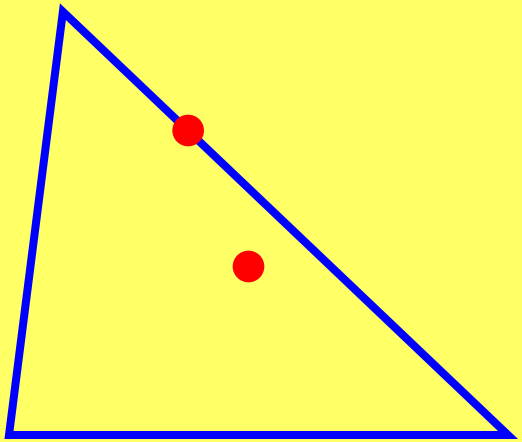

3

Тема урока:

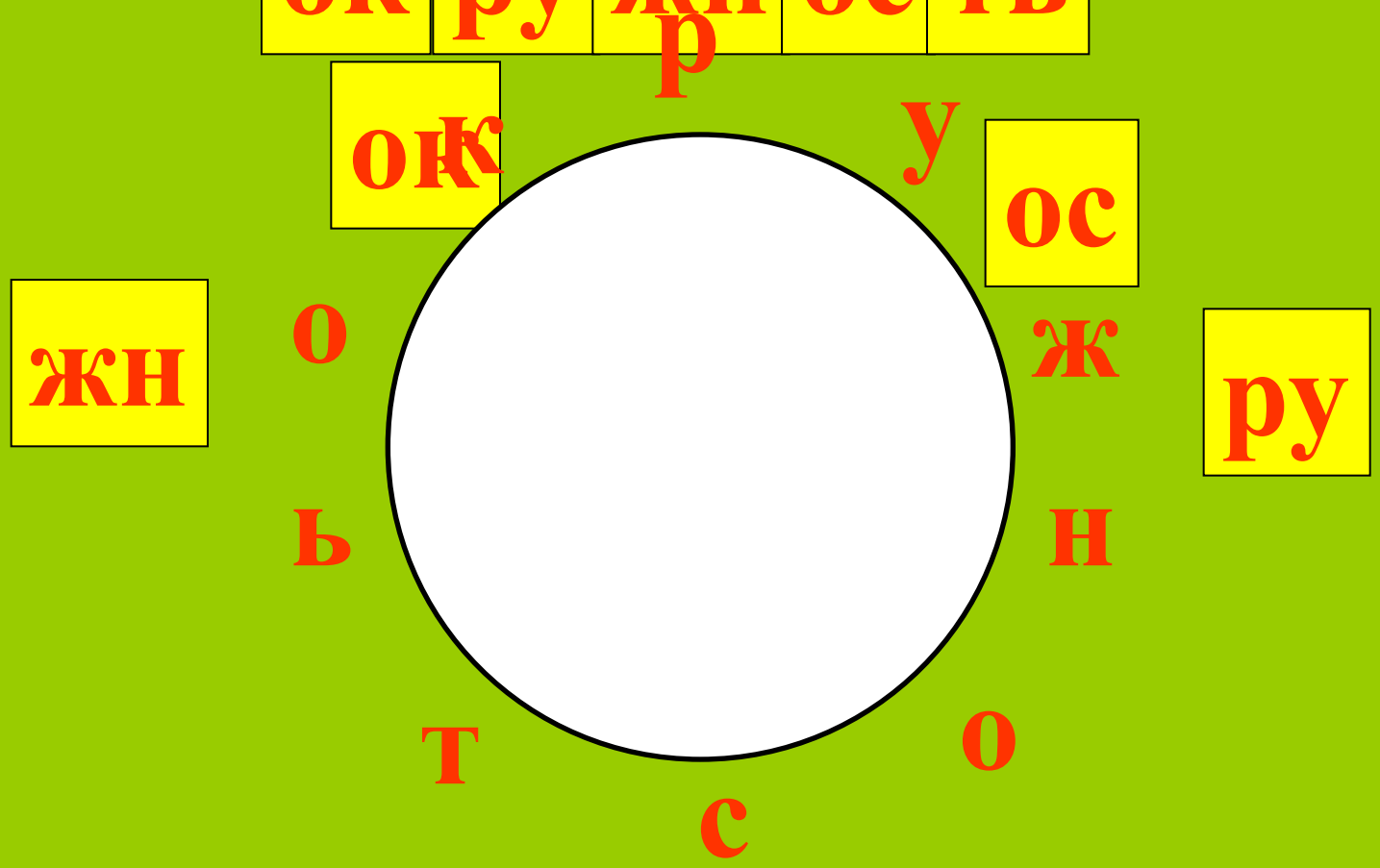

ок	ру	жн	ос	ть

Замкнутая кривая линия с центром-точкой –это общее.

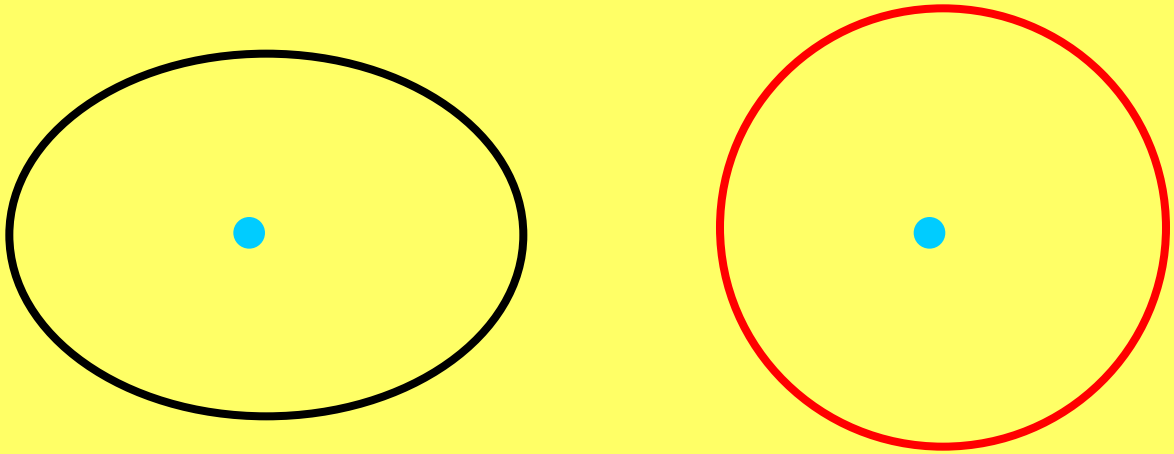

Чем различаются эти фигуры?

Замкнутая кривая линия

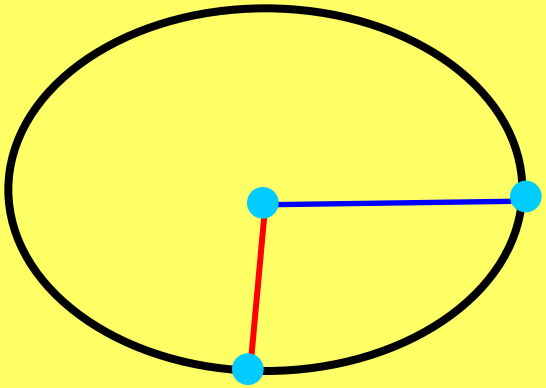

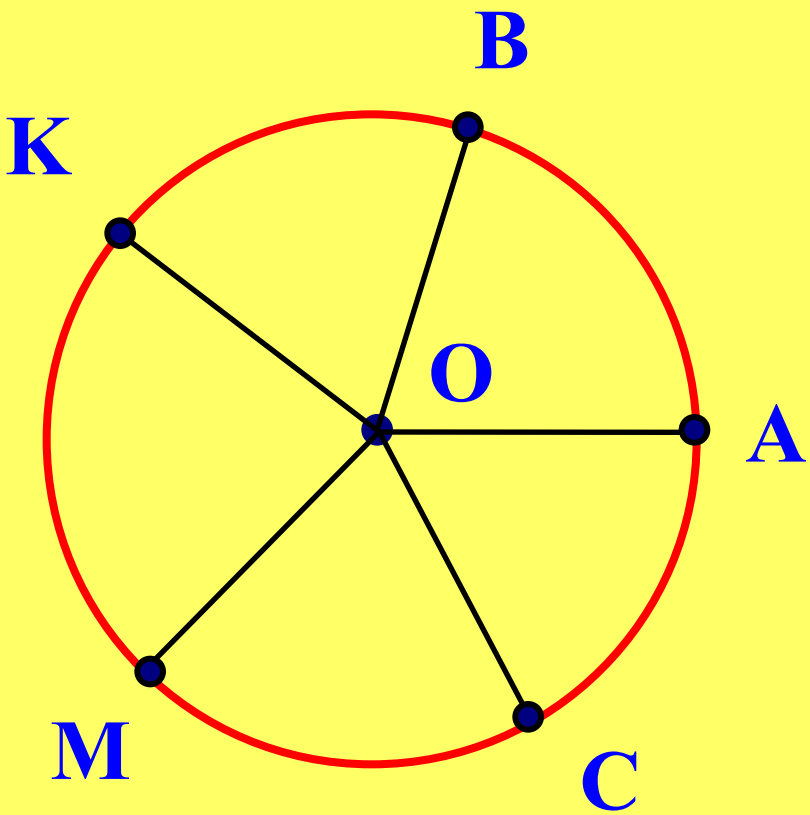

Центр замкнутой линии удален от её точек на <u>разное</u> расстояние у овала

Центр замкнутой линии <u>одинаково</u> удалён от всех точек у окружности

Окружность – это замкнутая кривая линия, все точки которой находятся на одинаковом расстоянии от ее центра.

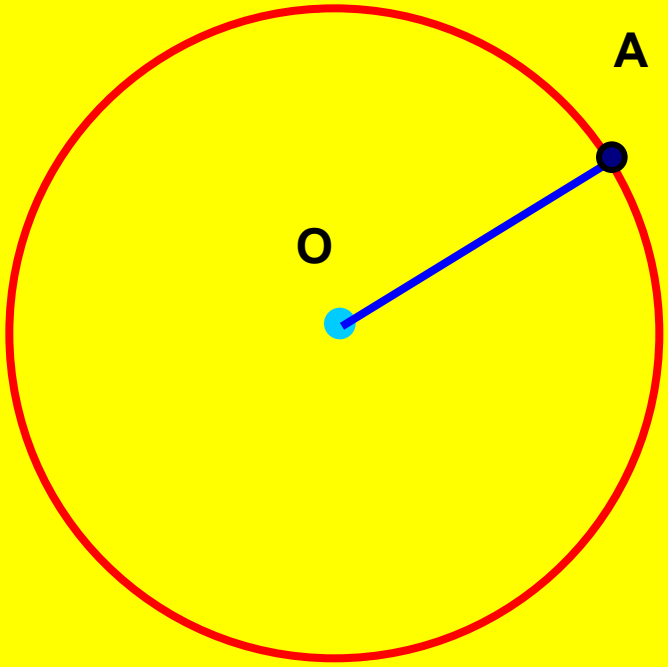

Отрезок, который соединяет центр окружности с любой точкой этой окружности называют **радиусом** окружности.

ОА-радиус.

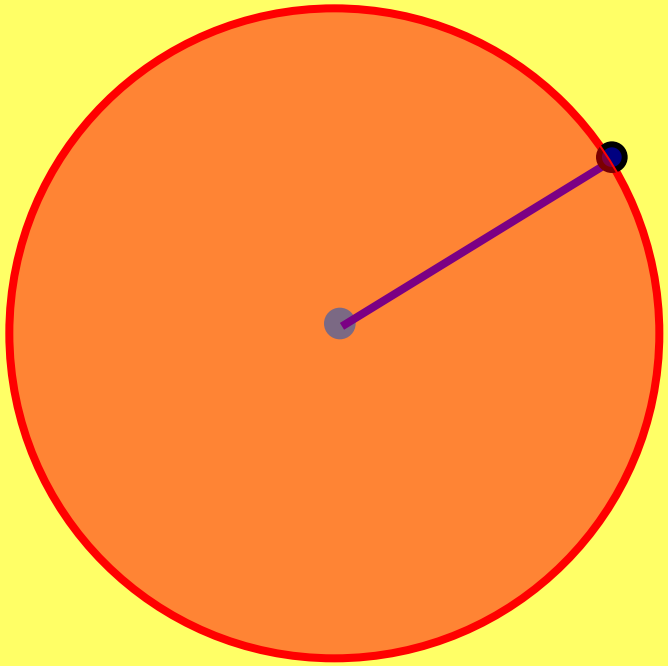

Круг – это часть плоскости, которая лежит внутри окружности.

Радиус круга, такой как и радиус окружности

Задание 1

Среди замкнутых кривых найдите окружность.
Обозначьте ее центр – А.

На окружности возьмите три различных точки: В, С, D.

Проведите три радиуса АВ, АС, и AD.

Измерьте их и запишите результат.

Сделайте вывод.

Проверь себя

$AB = 2$ *см* $AC = 2$ *см* $AD = 2$ *см*

Вывод: **все радиусы одной окружности равны.**

Задание 2

- Продолжи отрезок AB так, чтобы он пересек окружность. Поставь точку X.
- Продолжи AC и получи точку H.
- Продолжи AD и получи точку У.
- Измерь отрезки BX, CH, DУ.
- Сравни отрезки AB и BX, AC и CH, AD и DУ.

Сделай вывод.

Проверь себя

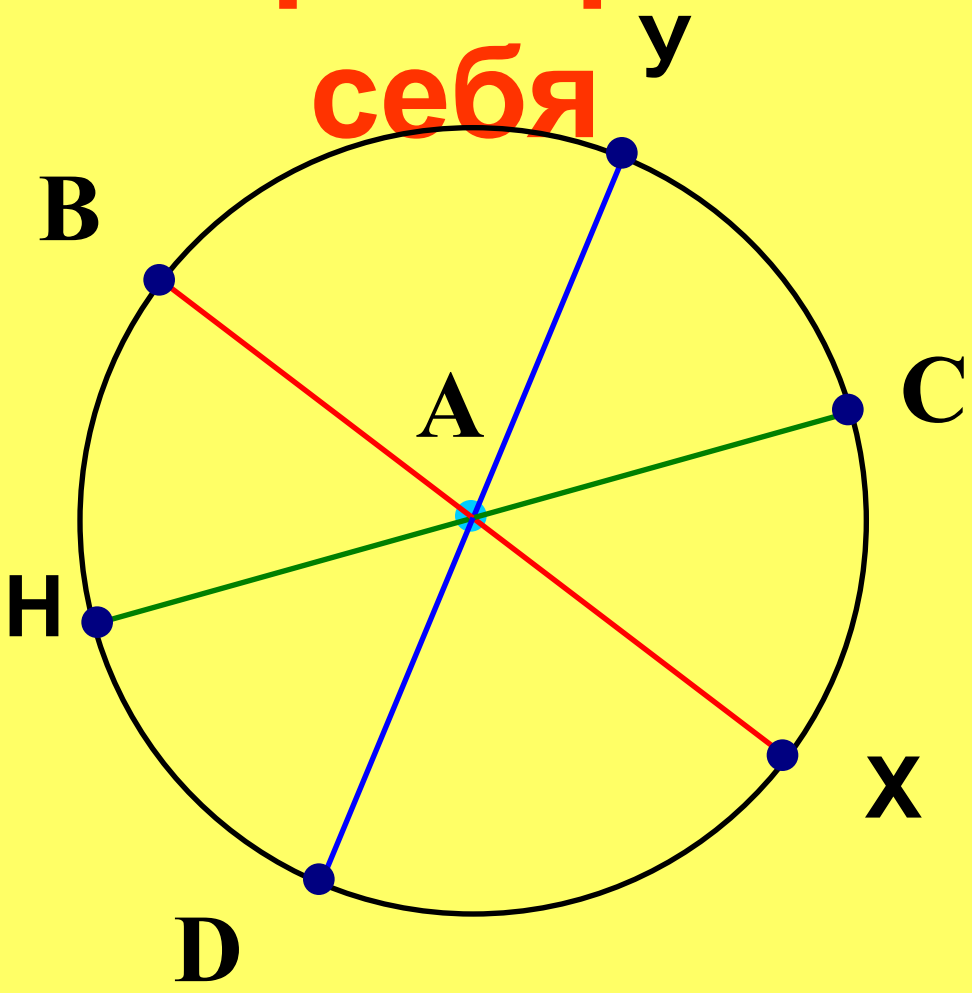

ВХ=4см,

АВ в 2 раза меньше,чем ВХ

Диа́метр

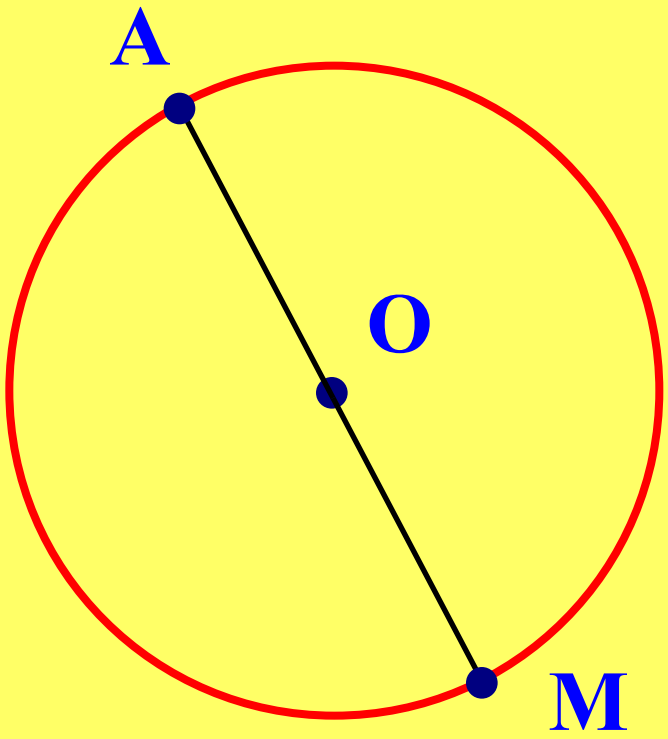

AM=AO+OM

AM=2·OA

Диаметр – отрезок, соединяющий 2 точки окружности и проходящий через центр.

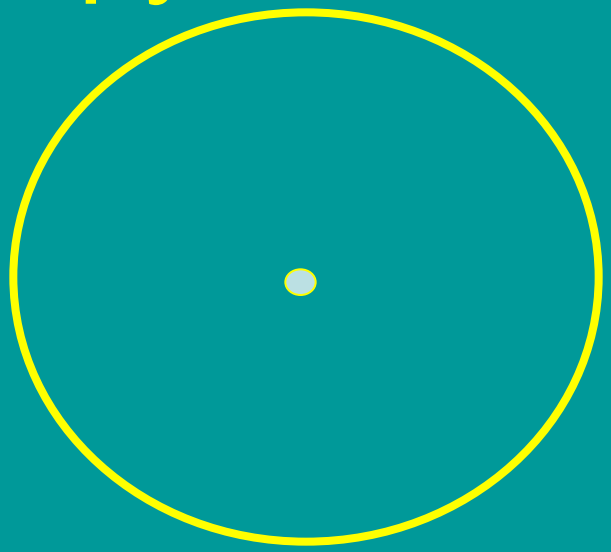

Нарисуйте на листе окружность «от руки».

Ци́ркуль

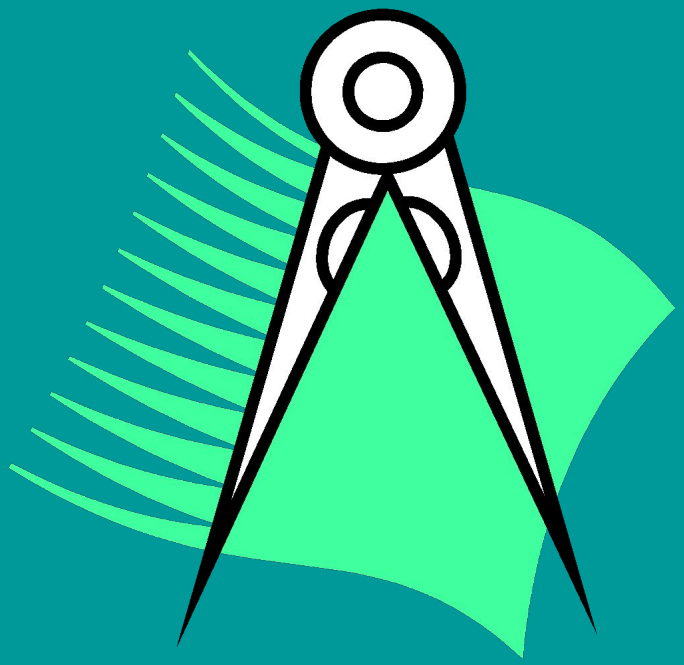

Цирк

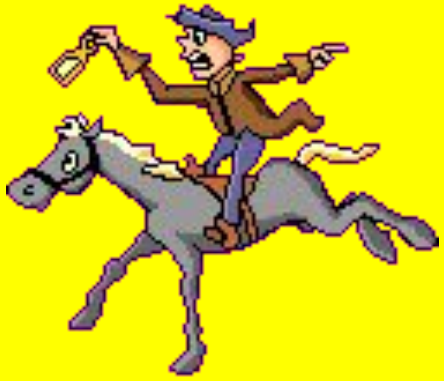

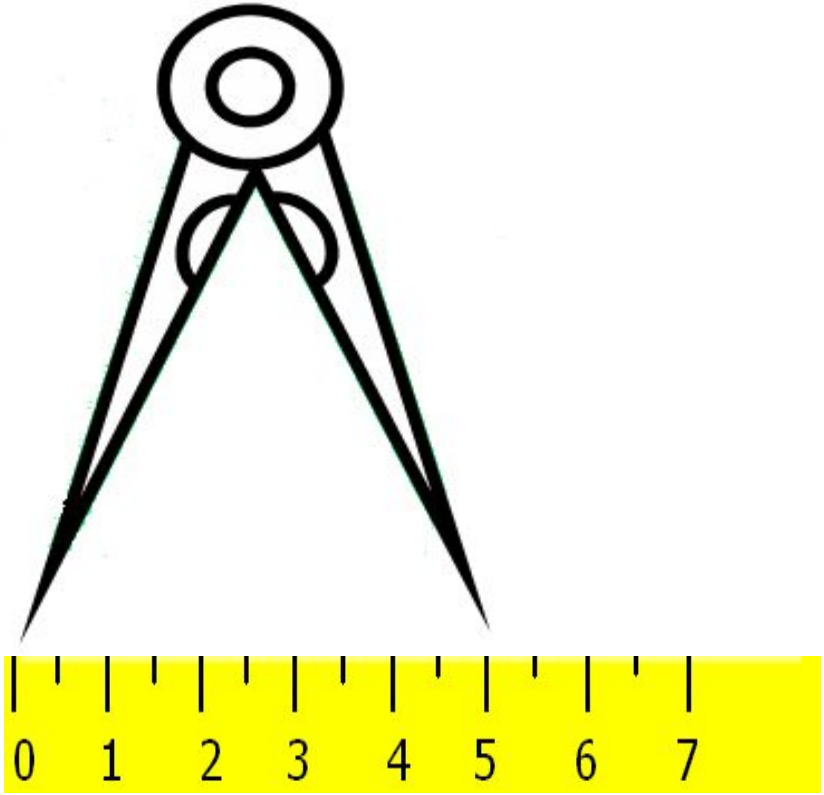
0 1 2 3 4 5 6 7

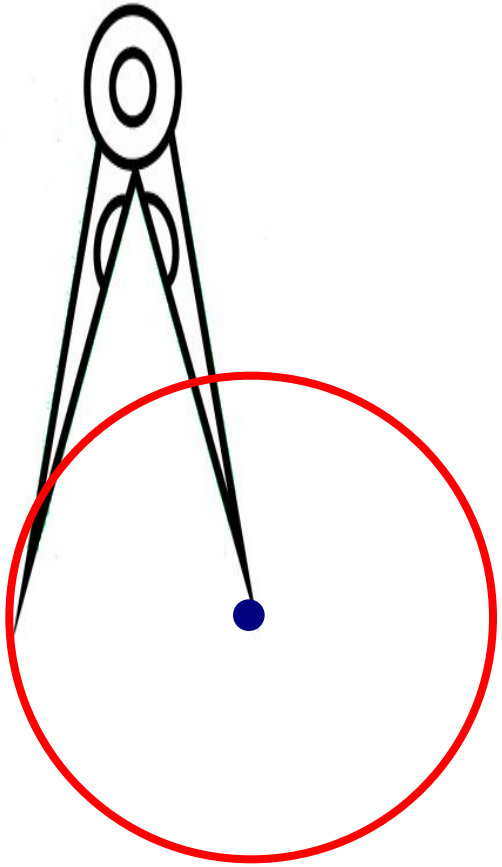

Будь внимателен!

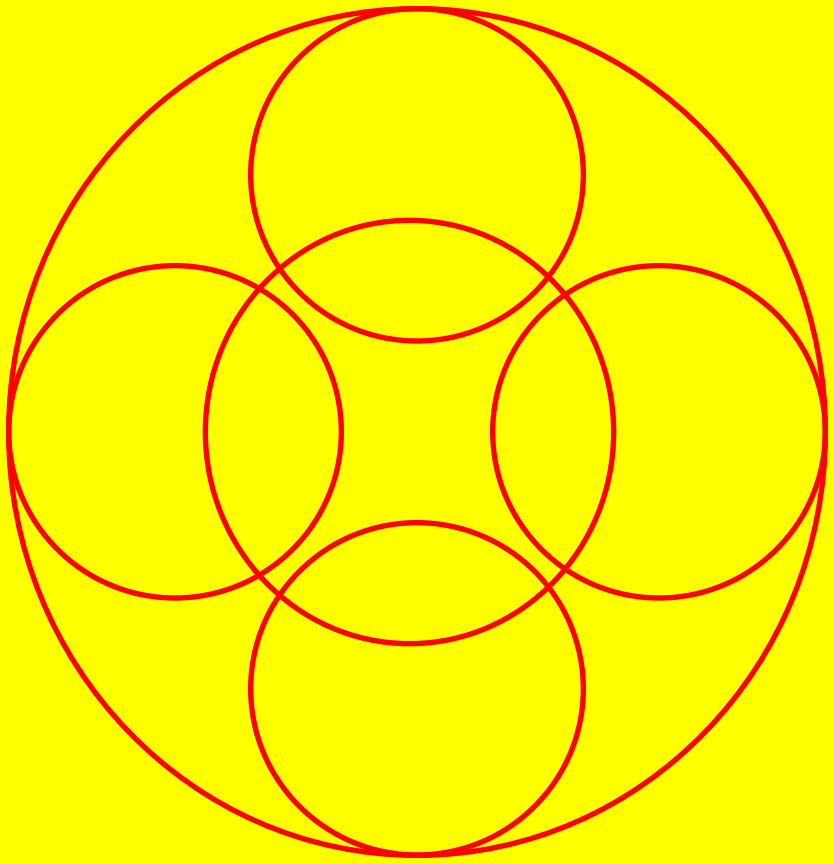

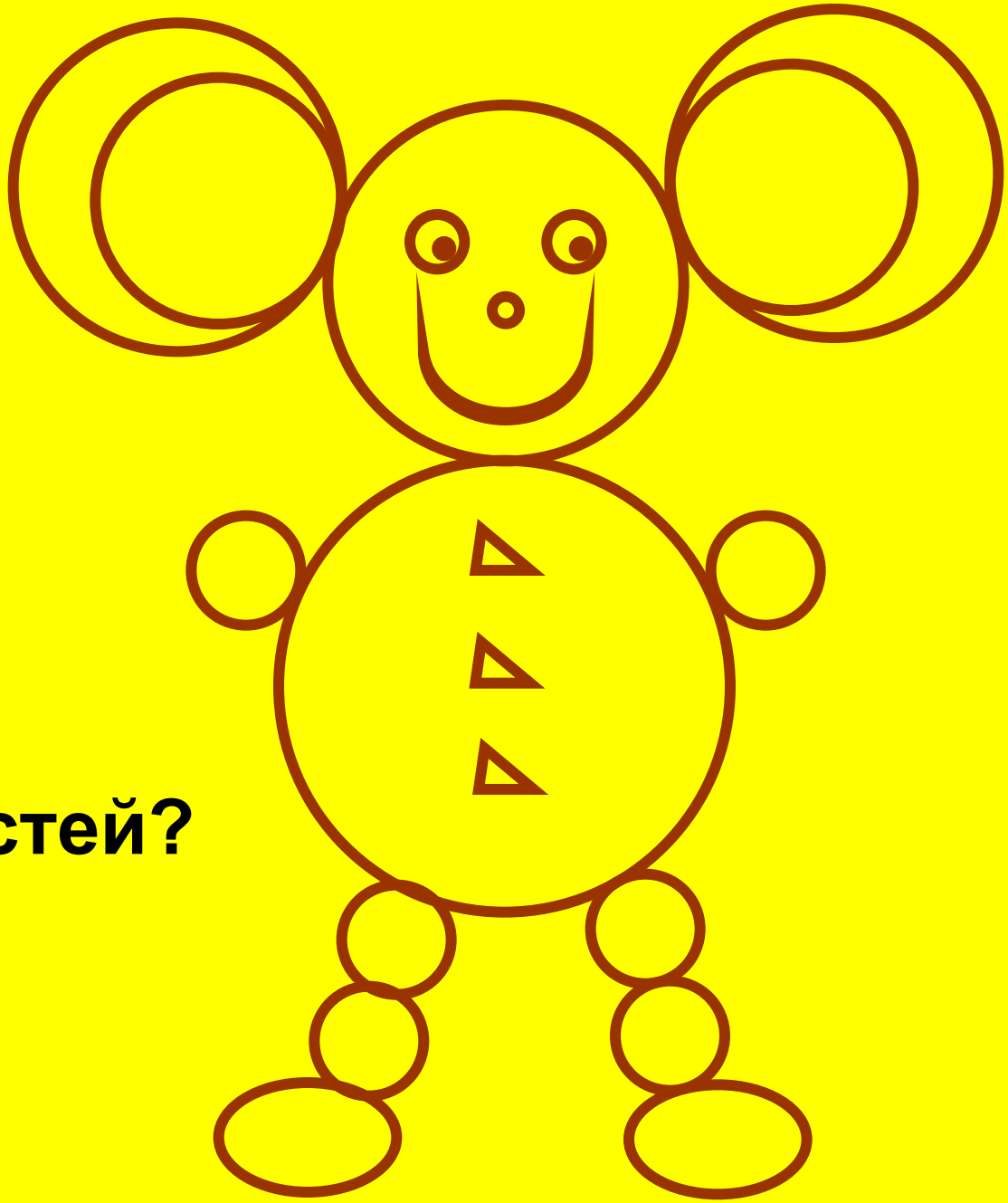

Сколько окружностей?

15

Диаметр делит круг на два полукруга

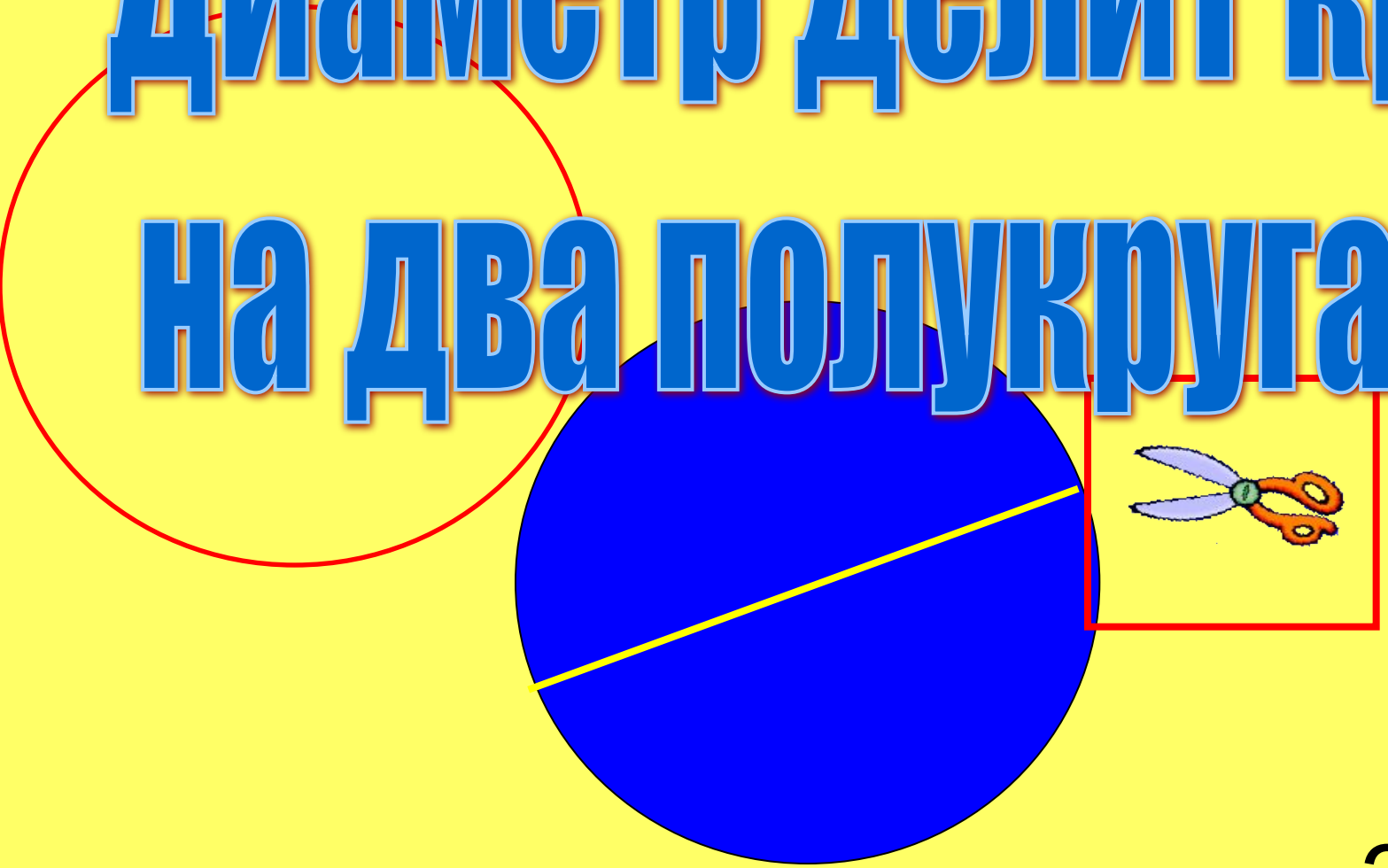

Диаметр делит окружность на две полуокружности

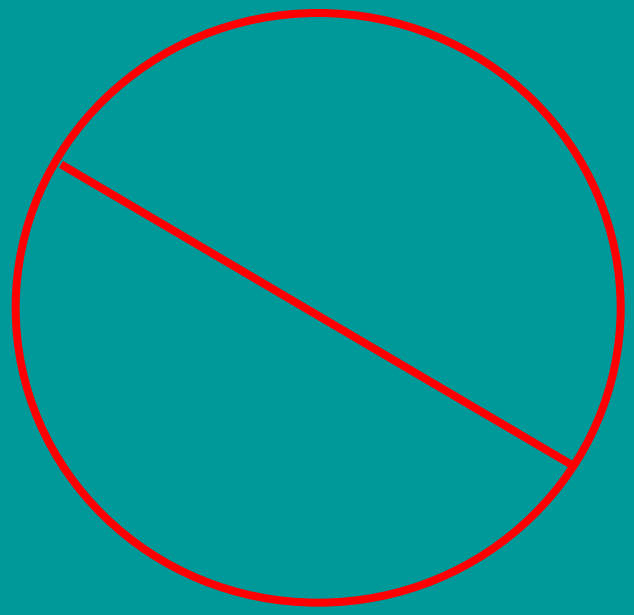

Точки А и В делят окружность на две части – две дуги

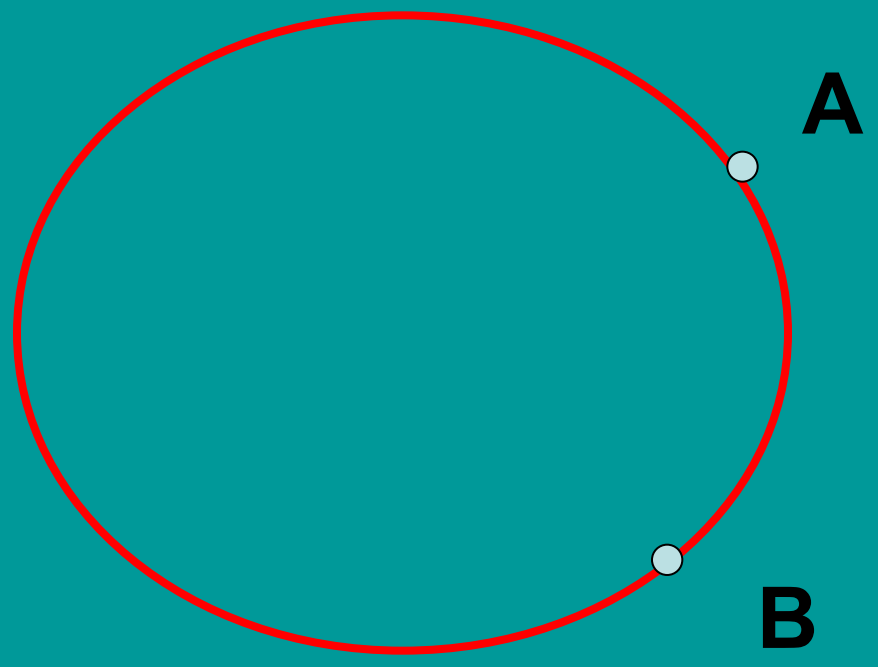

В некоторых приборах шкалы располагаются на окружностях или дугах окружностей

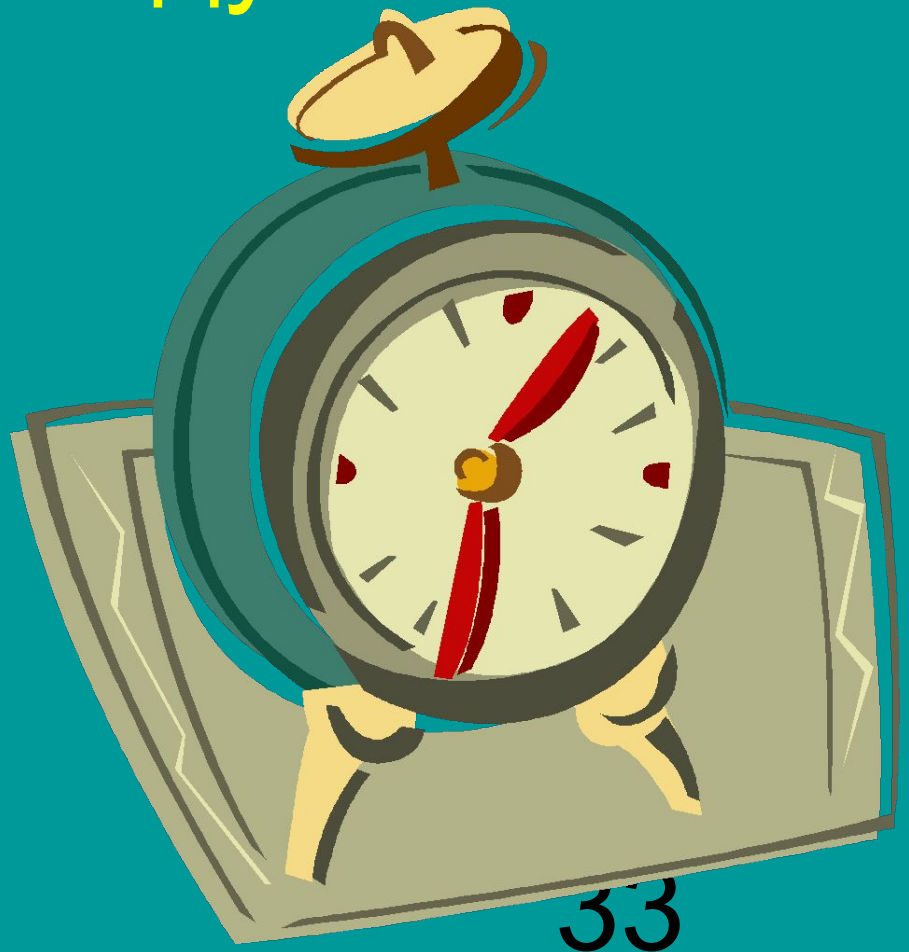

Творческое задание

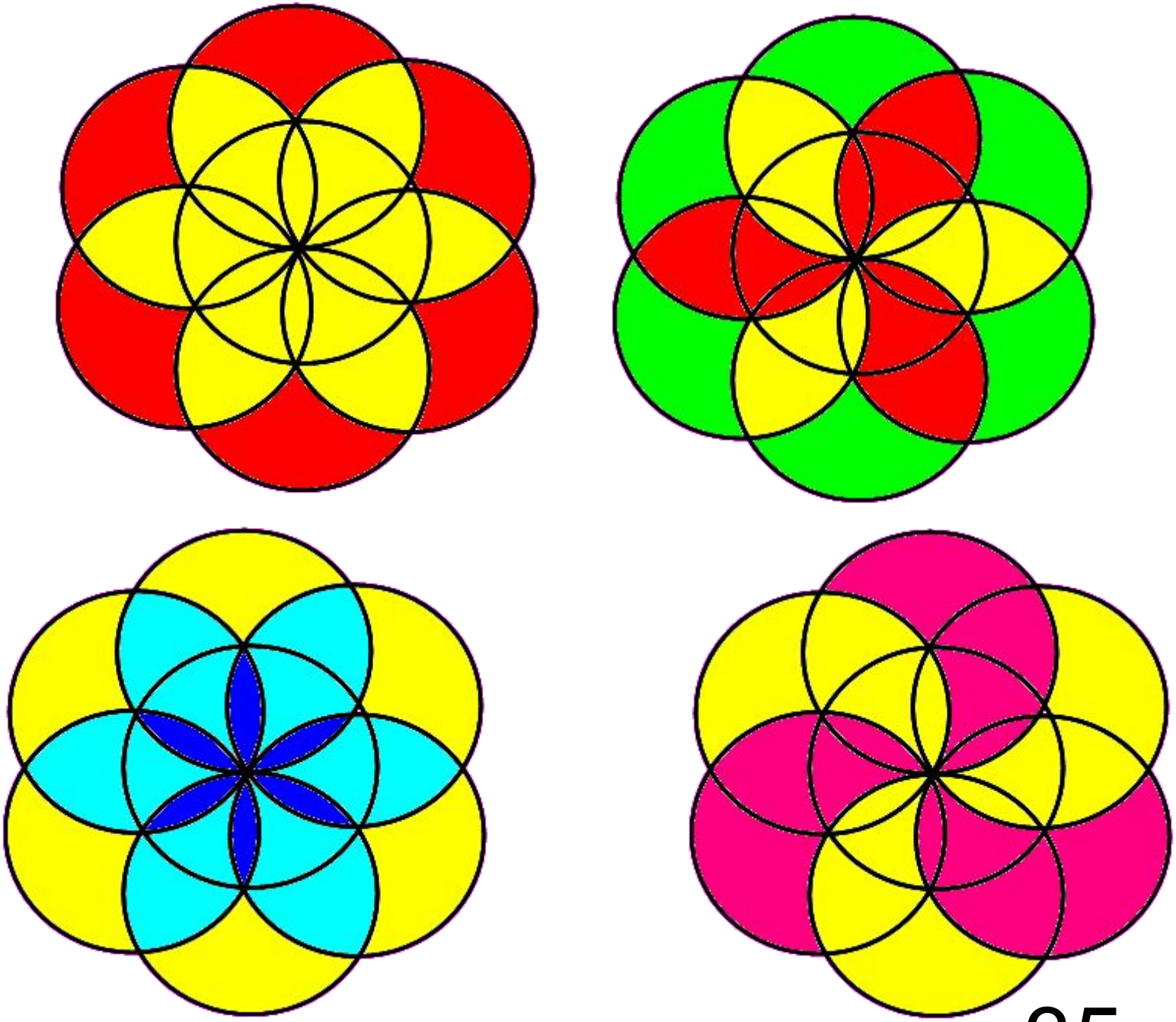

Начертите с помощью циркуля окружности с заданным радиусом с центром в данных точках.

Проверь себя

1. Окружность – это:

В. Замкнутая кривая линия, центр которой одинаково удалён от всех точек окружности.

?

2. Диаметр - это:

В. Отрезок, соединяющий две любые точки окружности и проходящий через её центр.

?

Проверь себя

3. Все радиусы одной окружности:

Б. Равны между собой.

?

4. Радиус окружности – это:

В. Отрезок, соединяющий центр окружности и любую точку окружности.

?

Проверь себя

5.

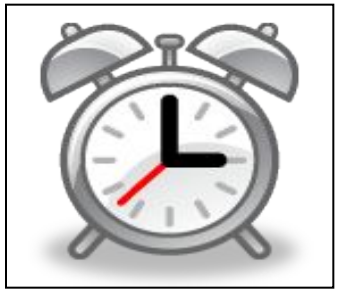

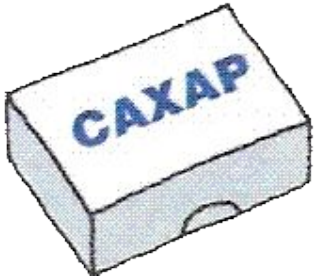

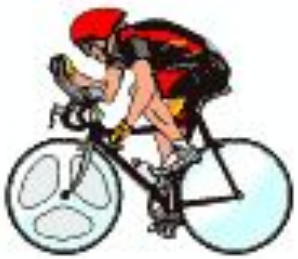

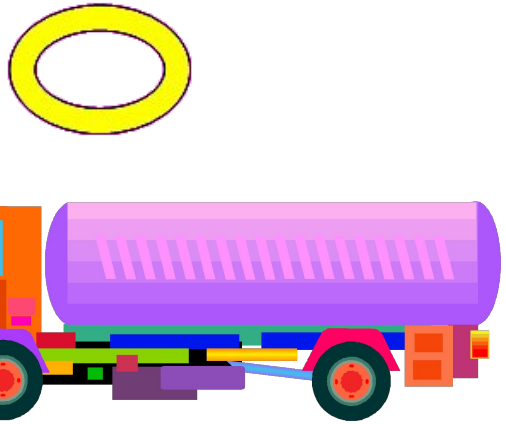

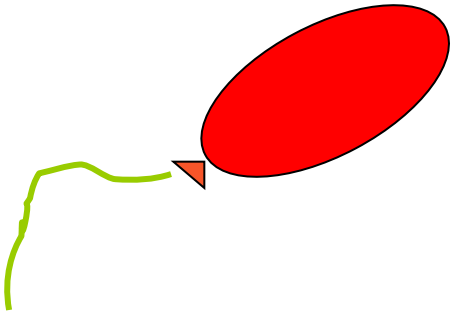

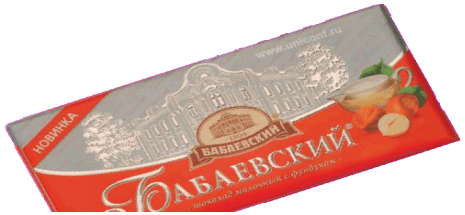

Найди на чертеже предметы, в составе которых есть окружность, отметь их знаком +

Домашнее задание

П.22, вопросы , составить свой узор из окружностей,

№ 850,

854,

857.

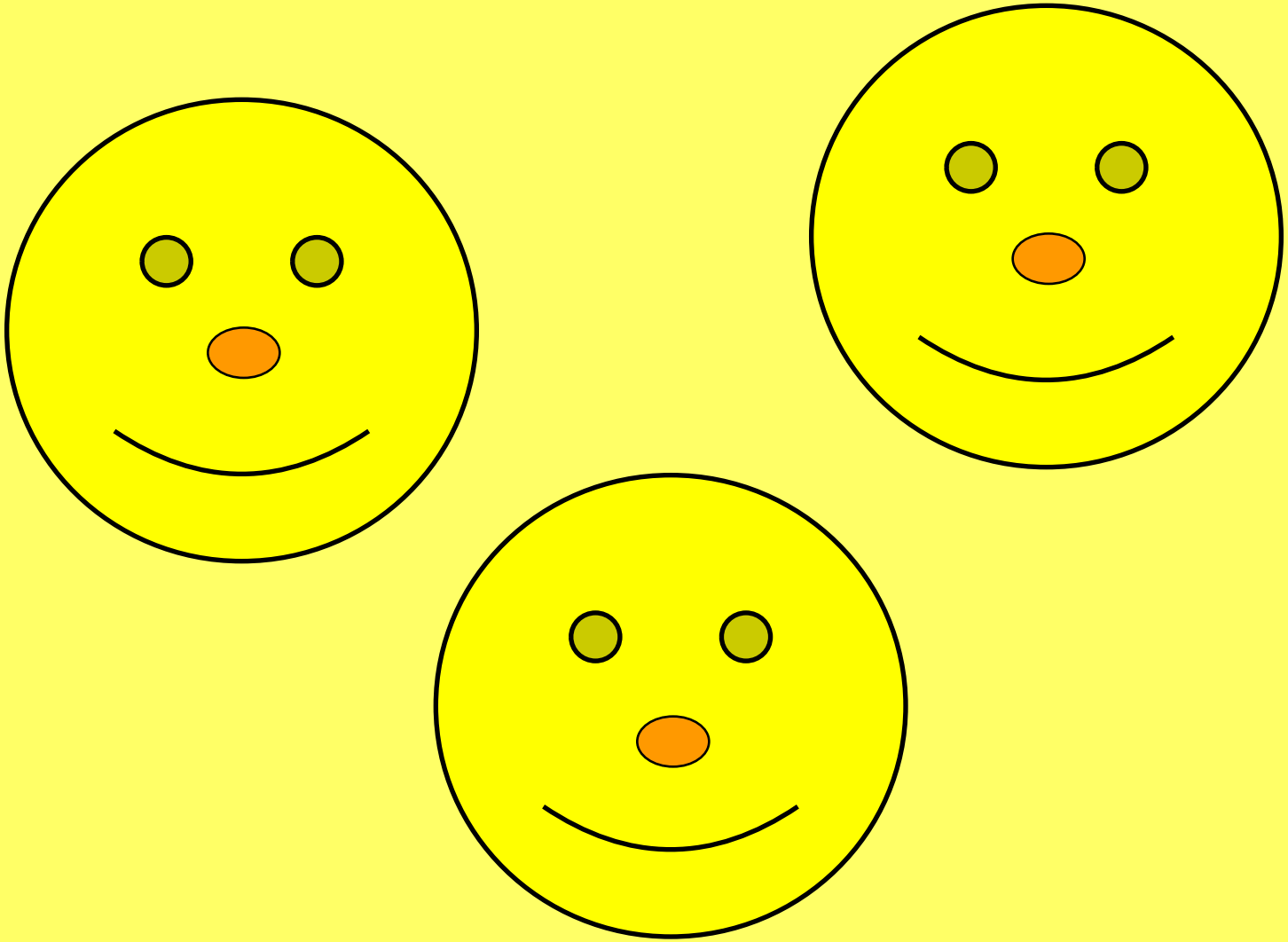

Продолжи предложение

Сегодня на уроке:

я узнал …
я научился…
порадовался тому, что…

Спасибо за внимание!