Муниципальное казенное общеобразовательное учтреждение **«Петраковская средняя общеобразовательная школа»**

# Сложение вида □ +2□ +3 с переходом через десяток.

Ибрайхалиева Зарема Абдулнасыровна
учитель начальных классов
МКОУ «Петраковская СОШ»

# Определи, в какое ведро отправится каждая из рыбок

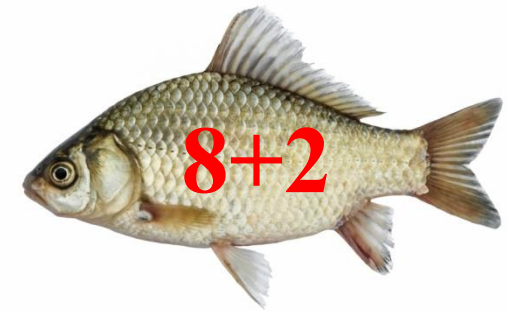


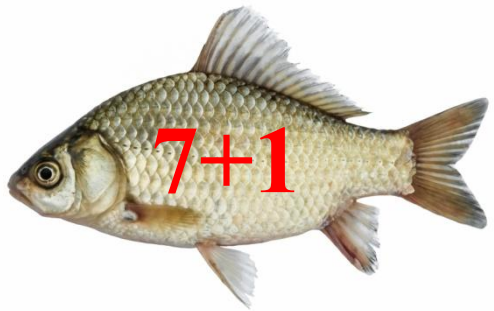


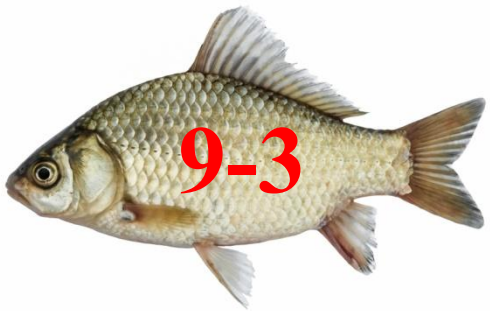


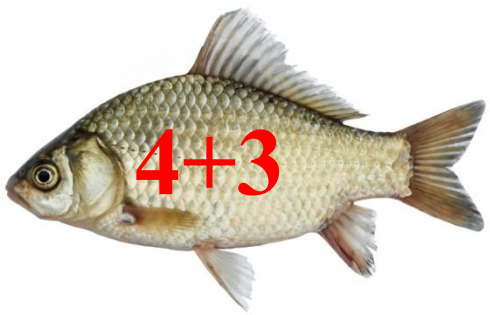


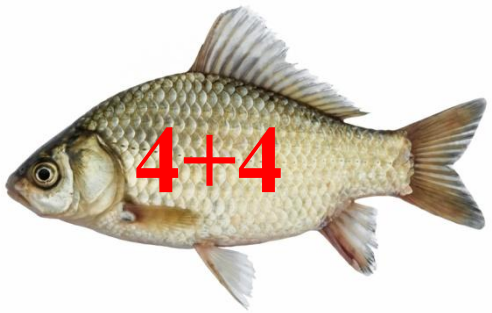


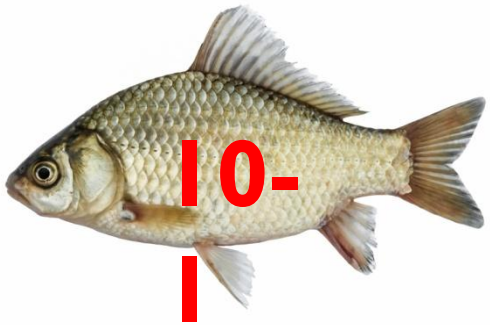


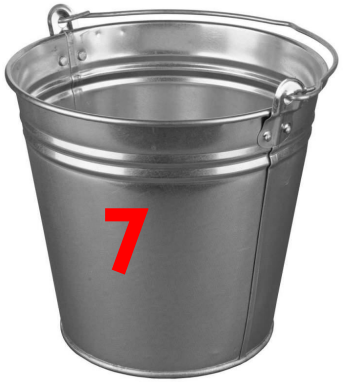


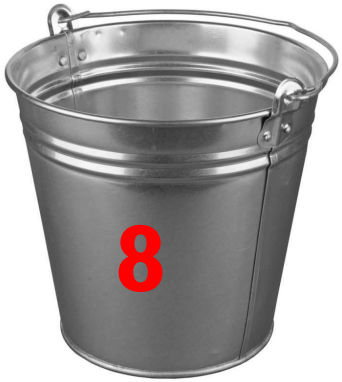


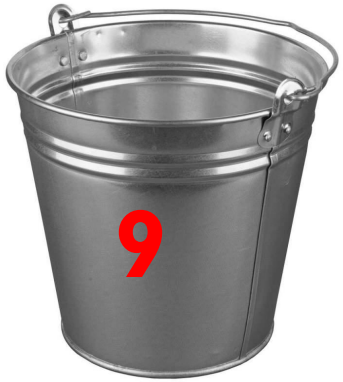


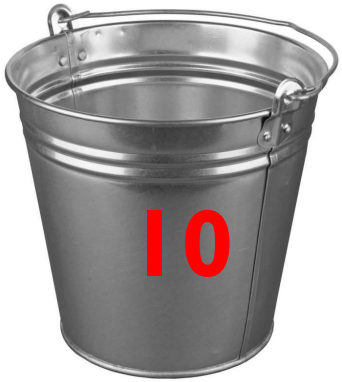

# Какая рыбка не попала в ведерко?

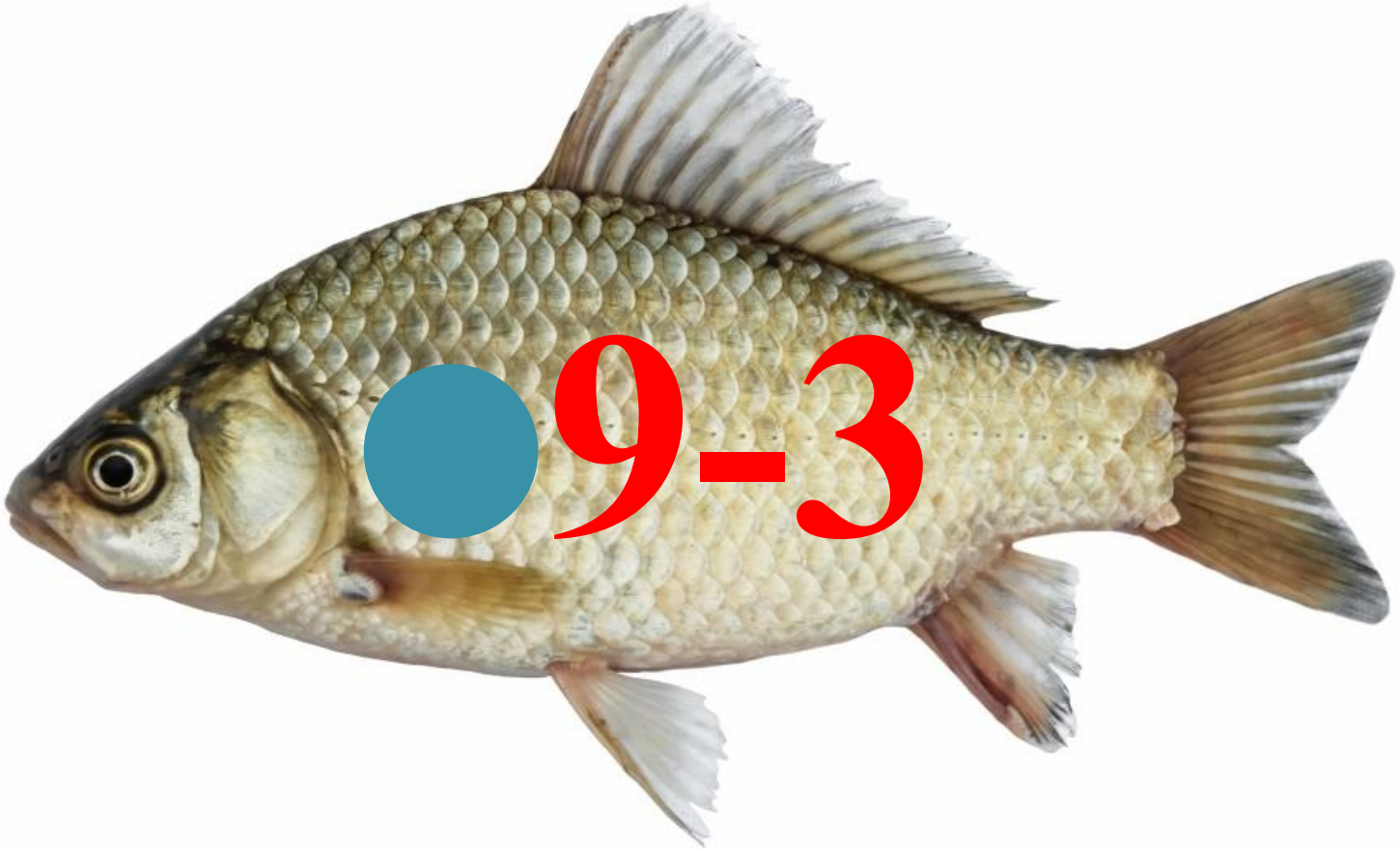

# Вспомни состав числа 10

10

1

2

3

4

5

6

7

8

9

# Как же к 9 прибавить 2?

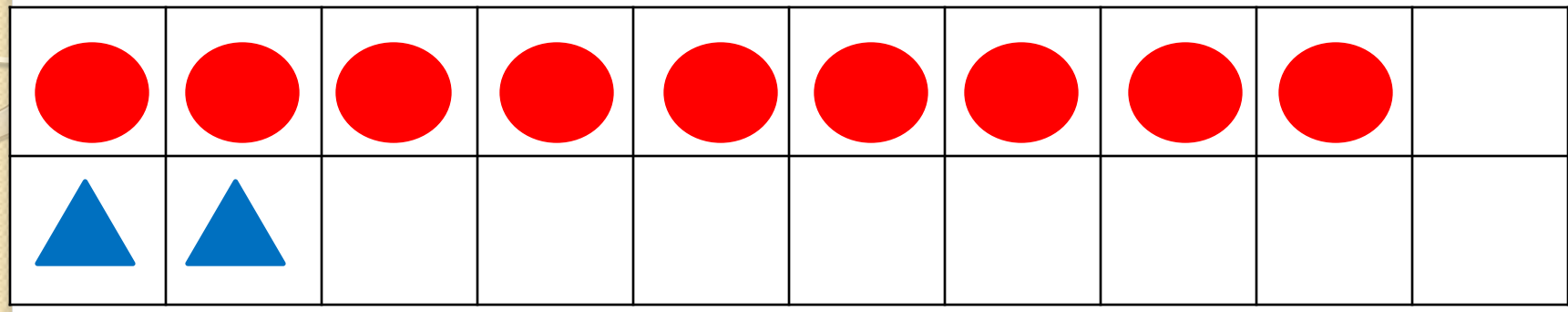

# 9+2=

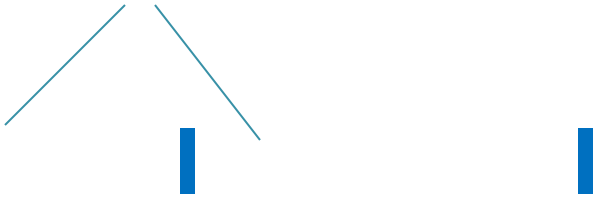

**9+1+1=11**

# Учимся решать примеры 9+3 и 8+3

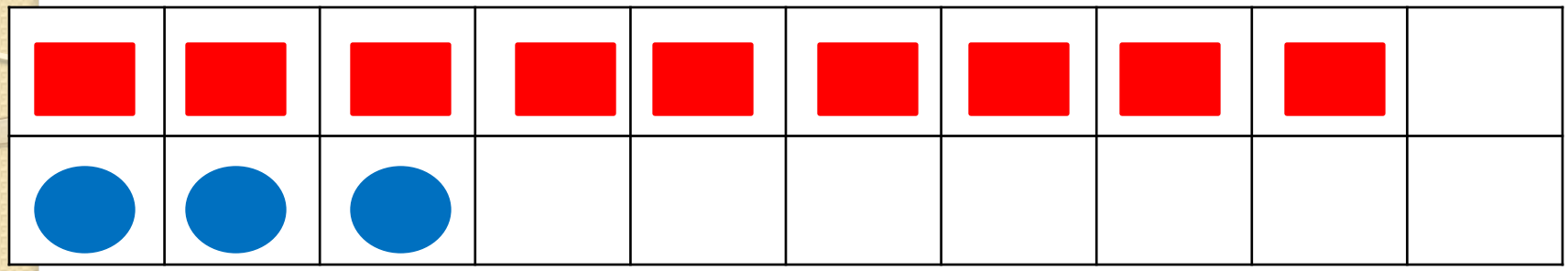

9 +3 =

1 2

9+1+2=13

# 8+3=

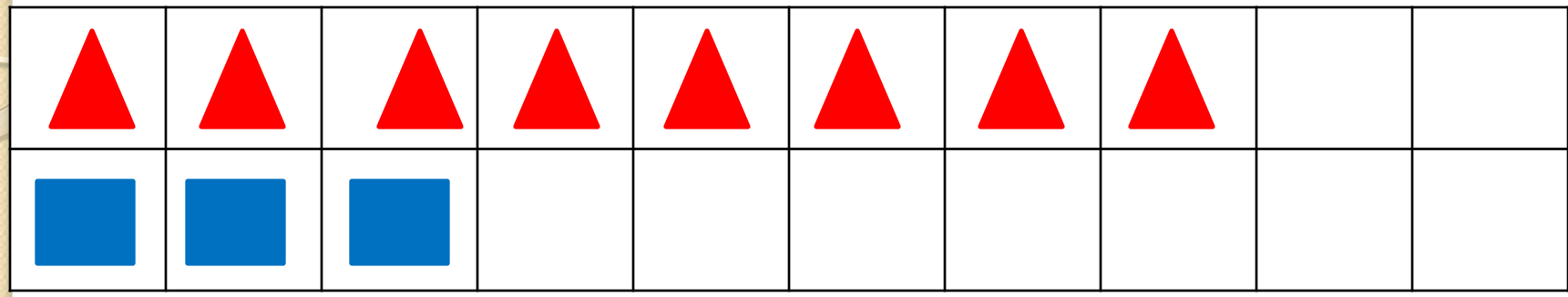

8+3=

2 1

8+2+1=11