Математика

МБОУ СОШ п. Тыр
3 класс
Учитель:
Крылова Н.Н.

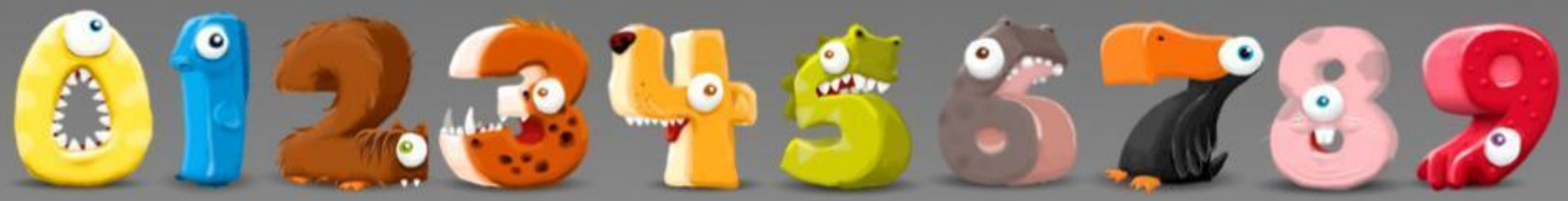

Тест

Проверить умение решать задачи

В конструкторе 80 деталей. Из 32 деталей собрали трактор. Сколько деталей осталось?

- 50 деталей.
- 48 деталей.
- 52 детали.

После того как Костя поднялся по канату на 4 метра, ему осталось до половины пути 2 метра. Найти длину каната?

- 6 метров.
- 10 метров.
- 12 метров.

Галя собрала 10 стаканов земляники, а Надя на 4 стакана меньше. Сколько стаканов земляники собрали девочки?

- 20 стаканов.
- 16 стаканов.
- 28 стаканов.

Можно ли разместить 45 туристов в восьми шестиместных палатках?

- да
- нет

На кормушке сидели воробьи и синицы. На сколько меньше было синиц, если их 16, а воробьев 24?

- На 10.
- На 8.
- 40 птиц.

Из автобуса на первой остановке вышли 10 человек, на второй 7. Сколько человек вышло из автобуса?

- 17 человек.
- 3 человека.
- 13 человек.

Проверь свои ответы

1з.-48 деталей.

2з.-12 метров.

3з.-20 стаканов.

4з.-нет.

5з.-на 8 .

6з.-17 человек.