Среди данных фигур найдите прямоугольники.

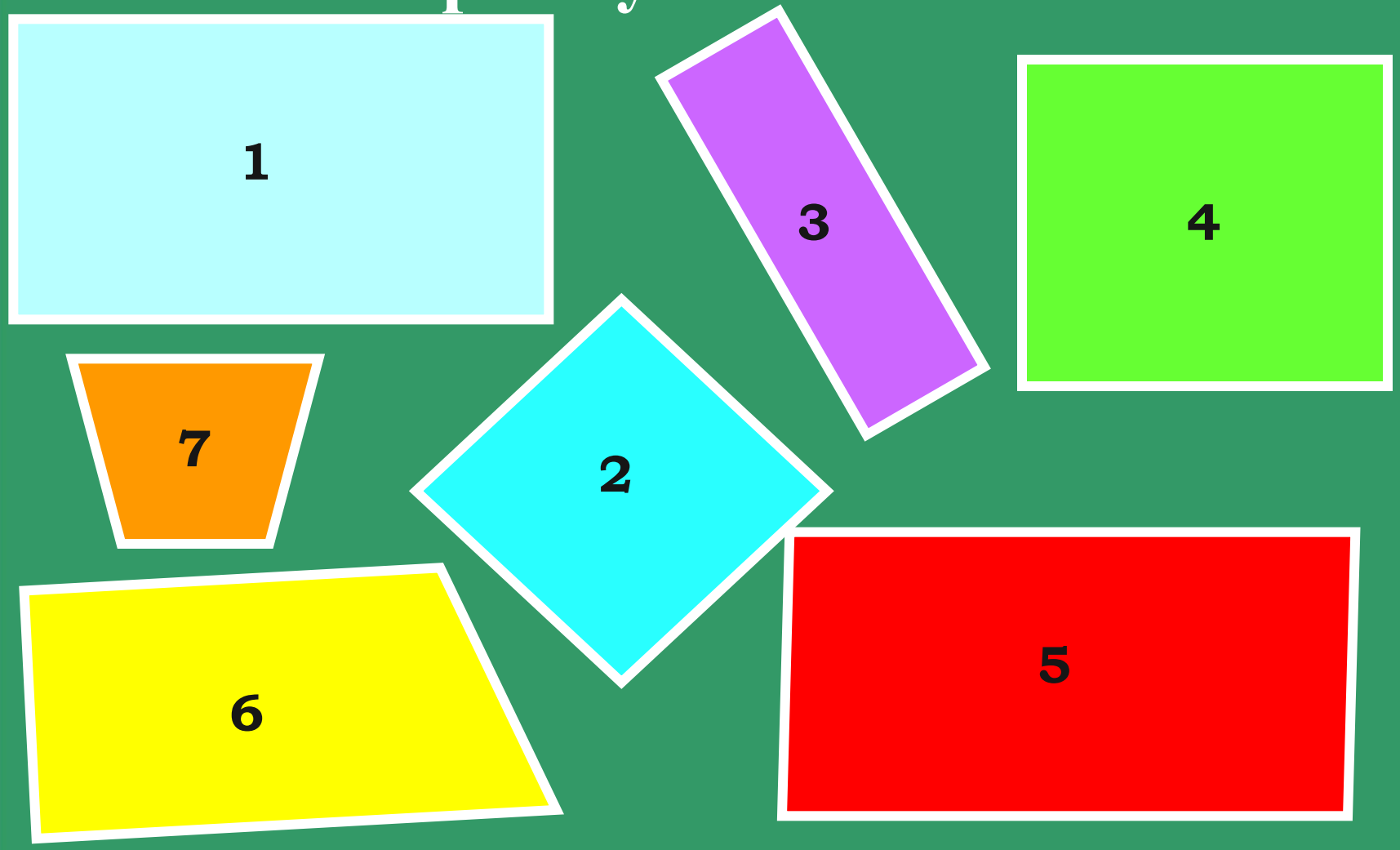

Начертите прямоугольник со сторонами 6см и 4 см. Найдите его периметр.

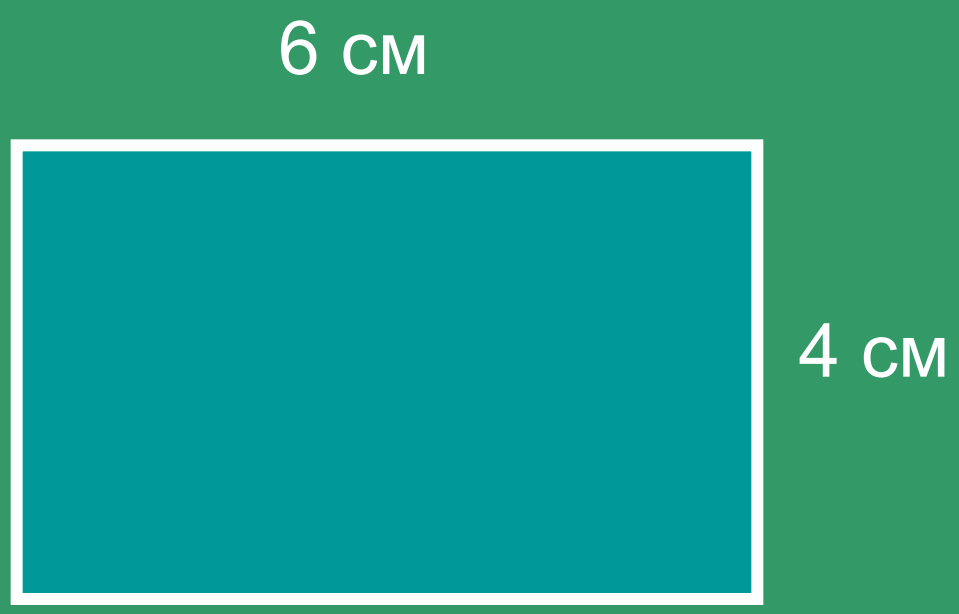

Периметр

Формула периметра?

- P= (a+в)x2
- P= (6+4)x2 = 20 см

Найдите площадь прямоугольника

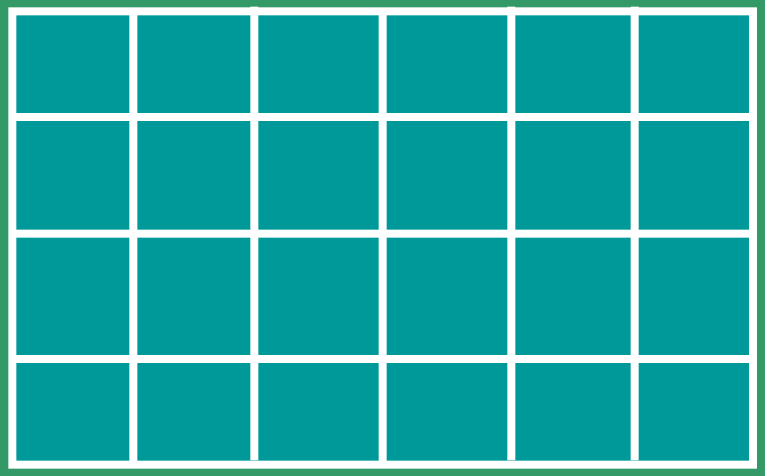

6 см

4 см

$$S=a \cdot b$$

a-длина, b-ширина

Найдите площадь прямоугольника, если его длина 15 см, а ширина в 3 раза меньше.

15 см

S = ?см2

?см, в 3 раза м.

$$S=a \cdot b$$

- Решение:

1) 15 : 3 = 5 (дм) - ширина.

2) 15 х 5 = 75 (дм 2) – площадь.

- Ответ: 75 дм 2.

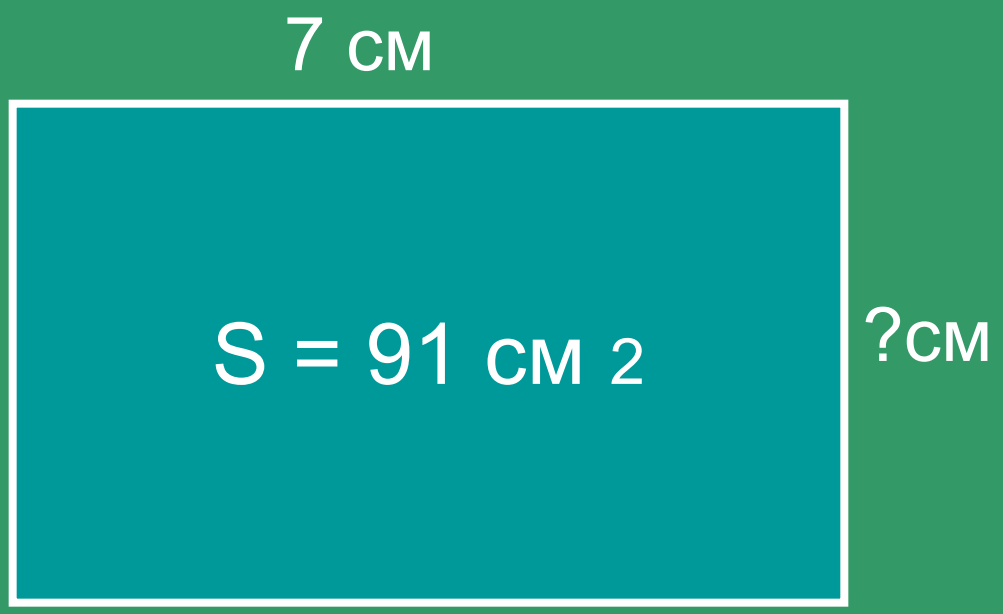

Проблема: как найти ширину по площади и длине?