Математика

2 класс

Слушать внимательно
Работать активно
Вычислять точно
Отвечать чётко

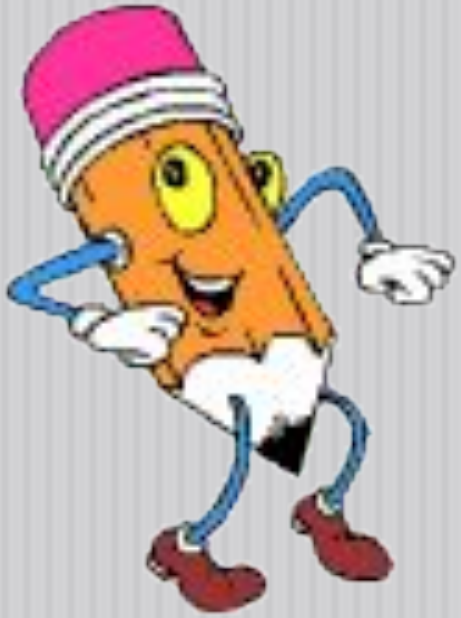

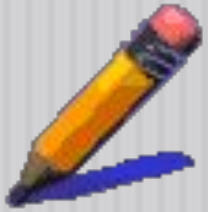

У меня сегодня все получит

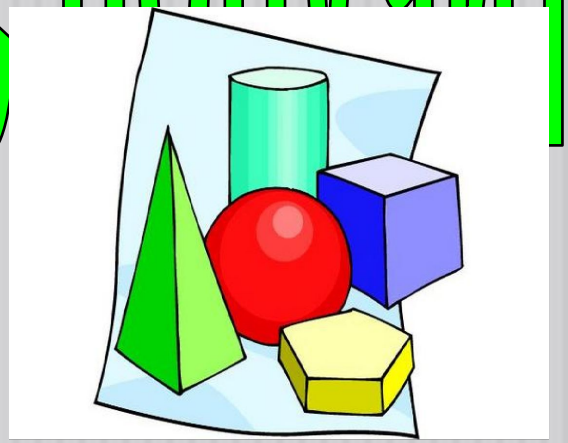

Маршрутный лист

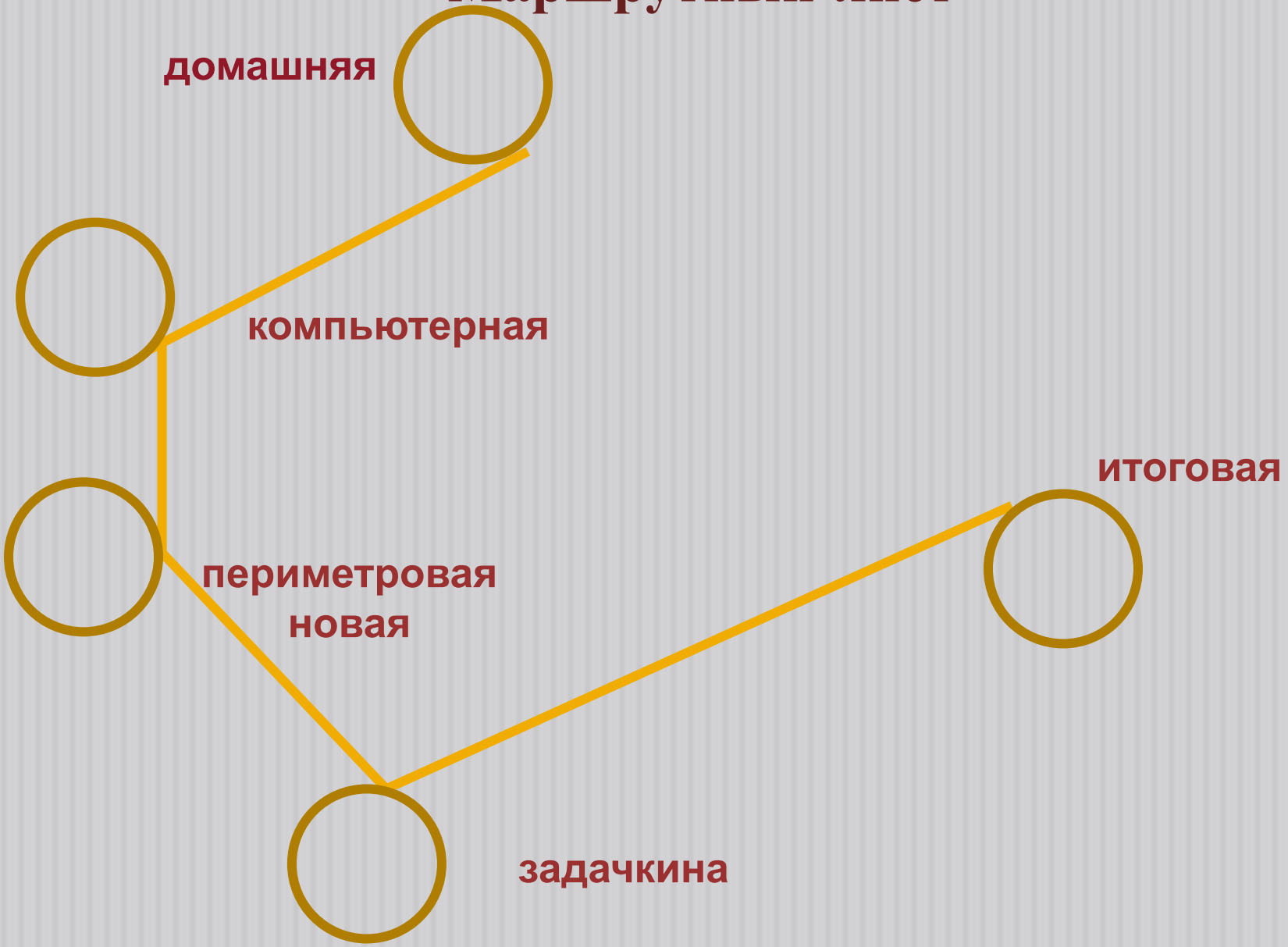

Физкультминут
для глаз

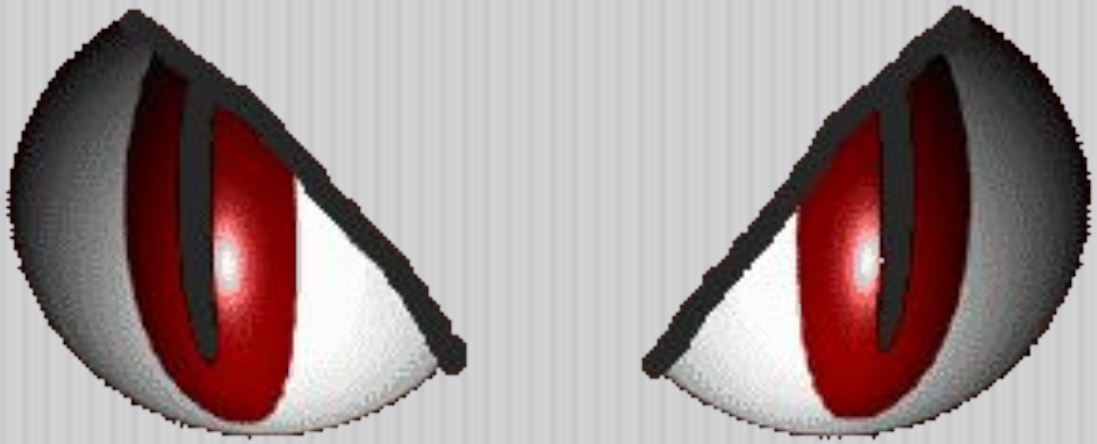

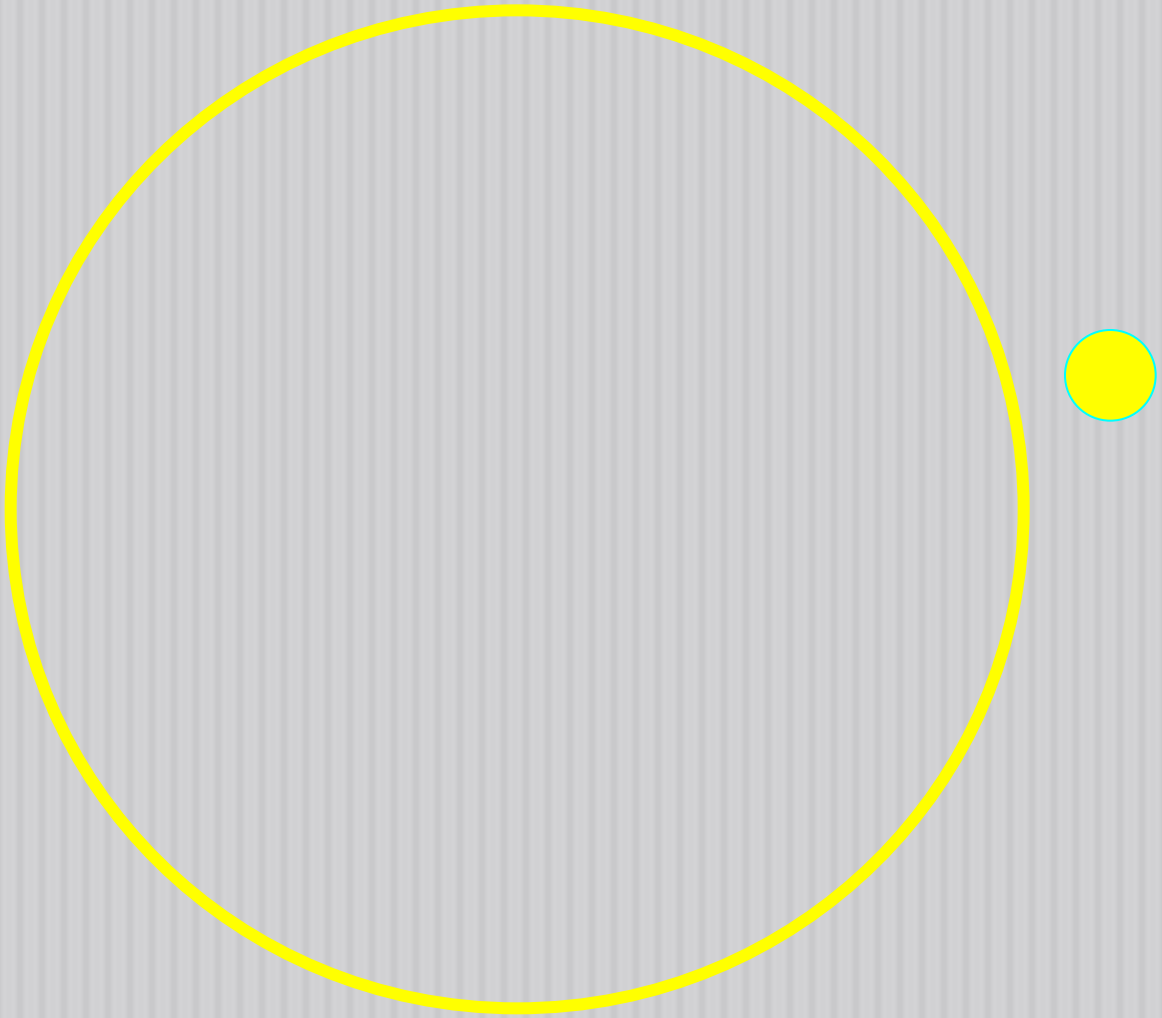

Берегите зрен

У какого королевства самая длинная граница?

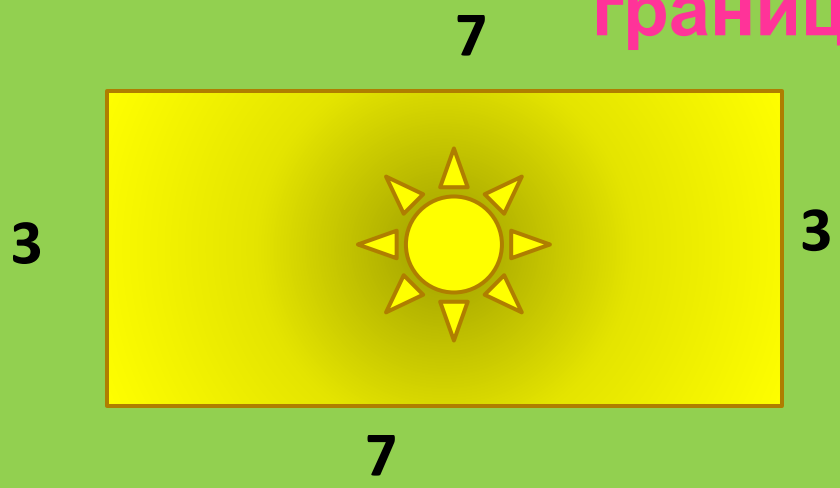

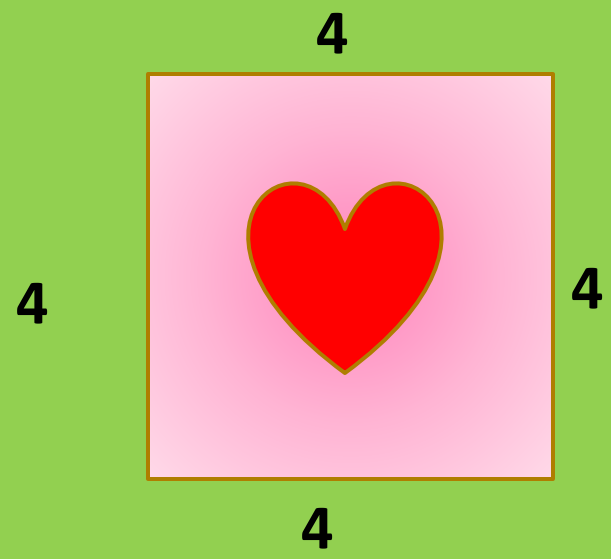

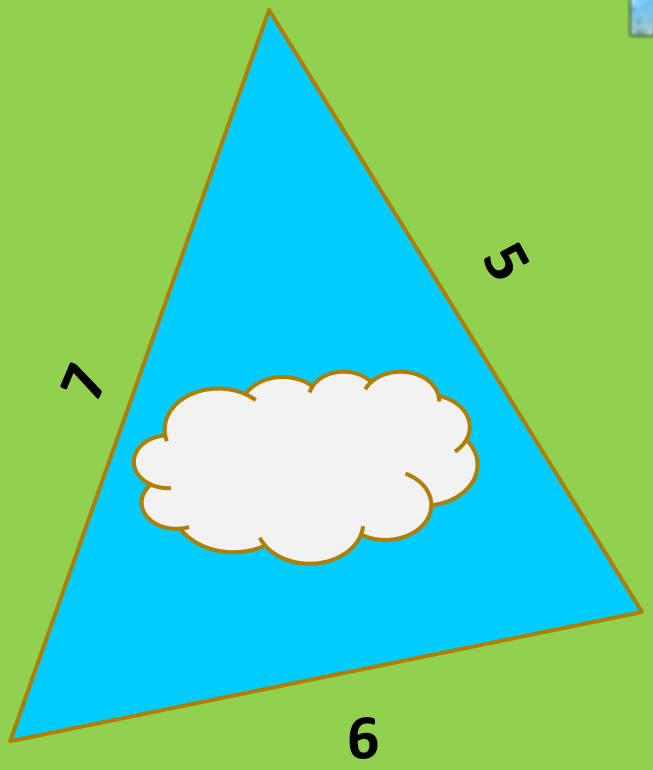

Четырехугольники

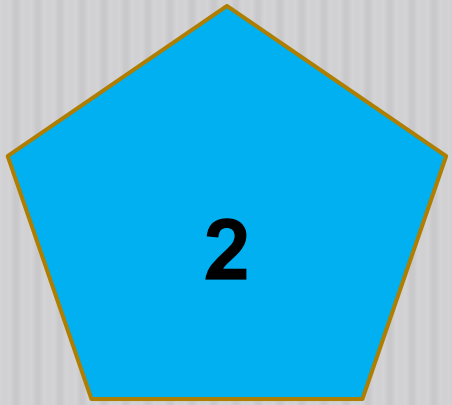

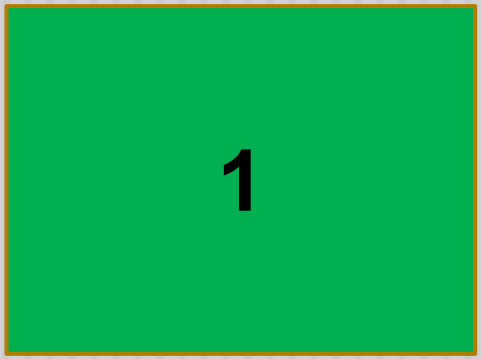

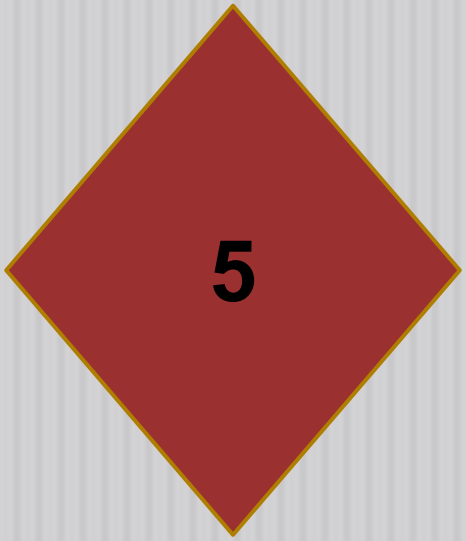

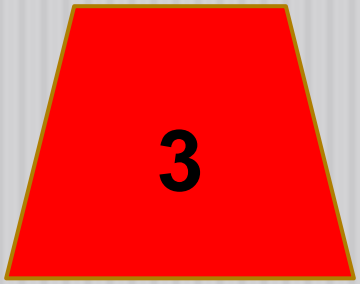

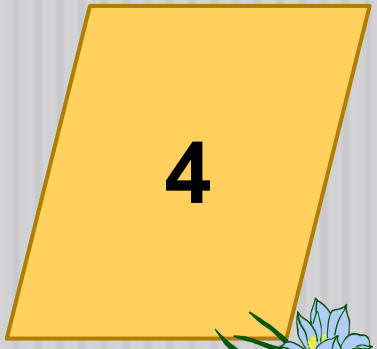

ПЕРИМЕТР МНОГОУГОЛЬНИКА

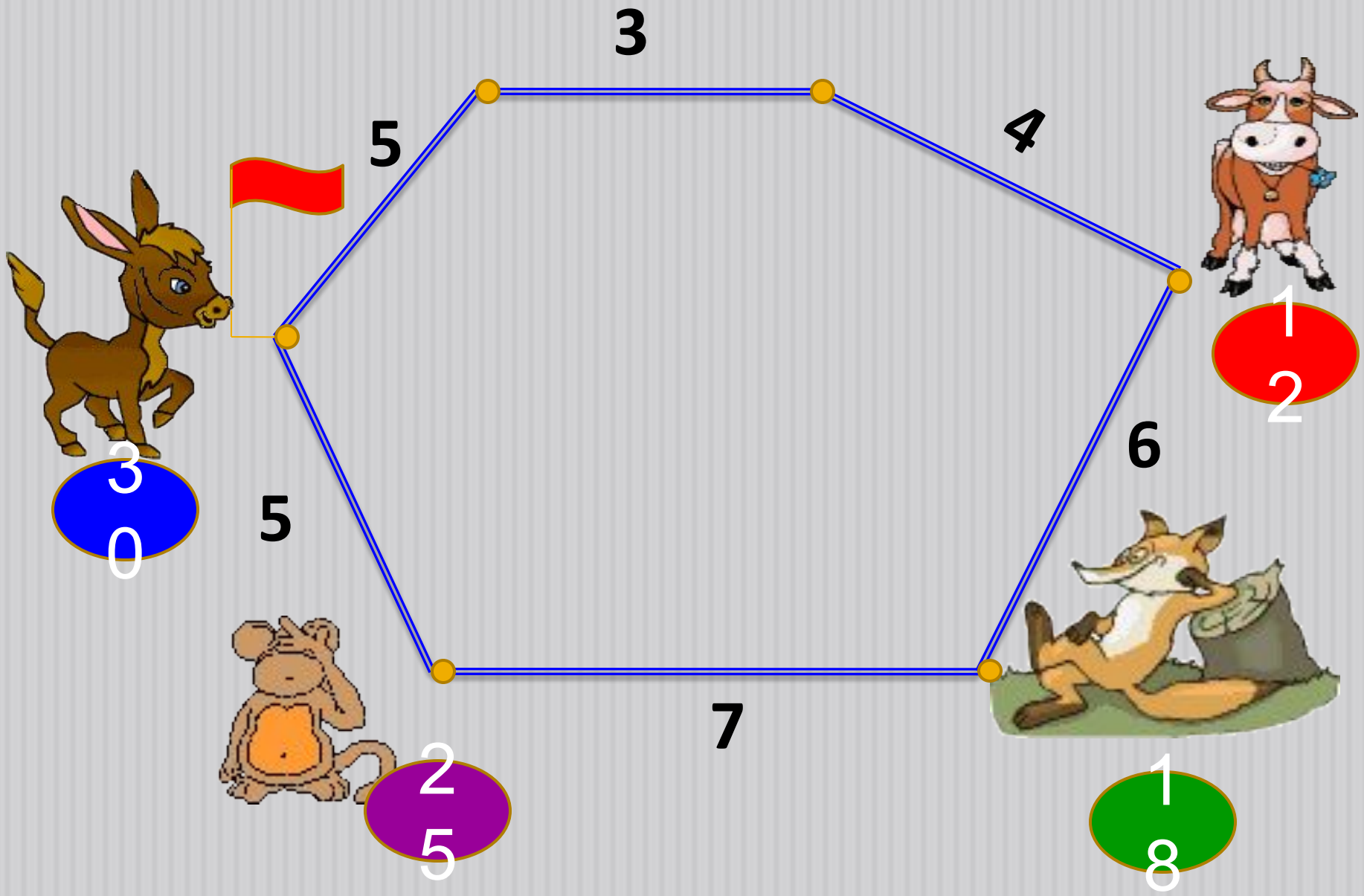

Р - периметр

3
5
4
1
2
6
3
0
5
7
2
5
1
8

ПОМОГИТЕ УЗНАТЬ ПЕРИМЕТР КЛУМБЫ

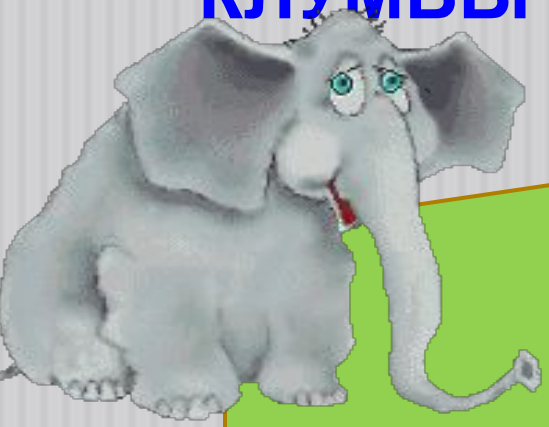

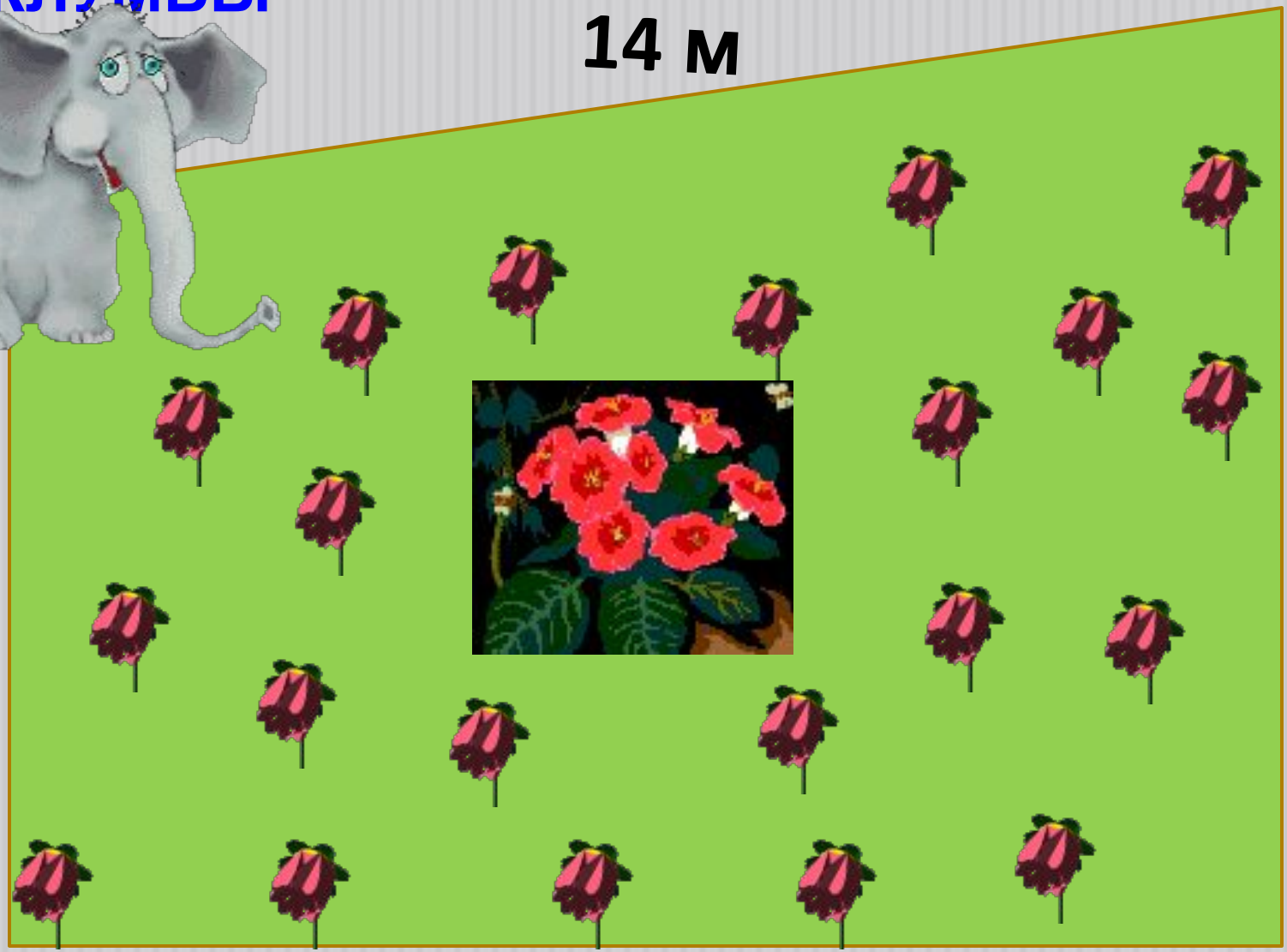

Вычислите периметр многоугольника

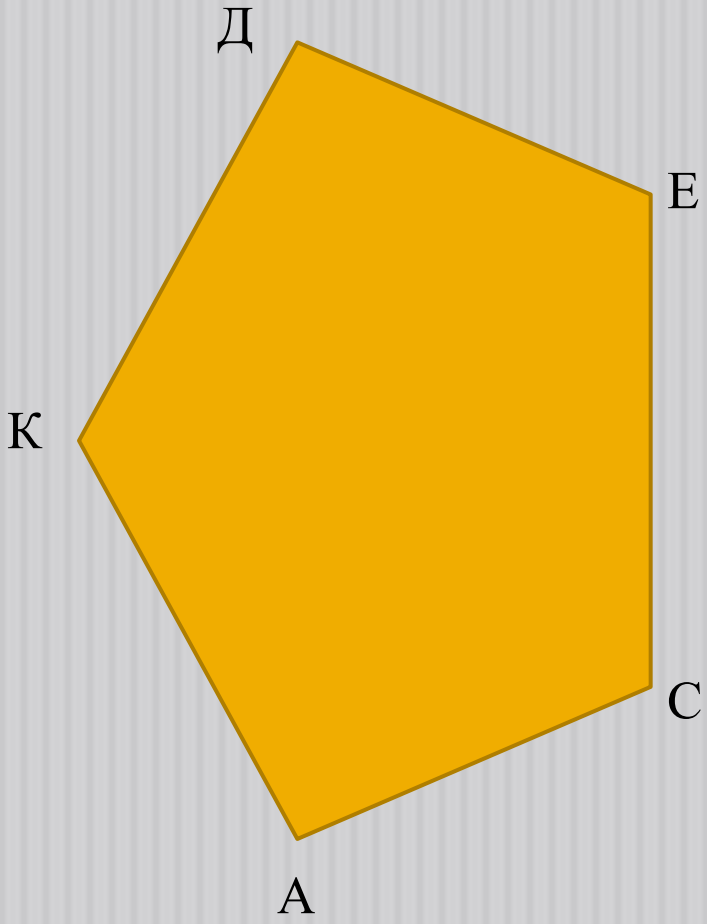

Результаты измерений:

КД = 4см

DE = 3 см

ЕС = 6см

СА = 5 см

КА = 4 см

4 + 3 + 6 + 5 + 4 = 22 см

Какие геометрические фигуры нарисовал карандаш?

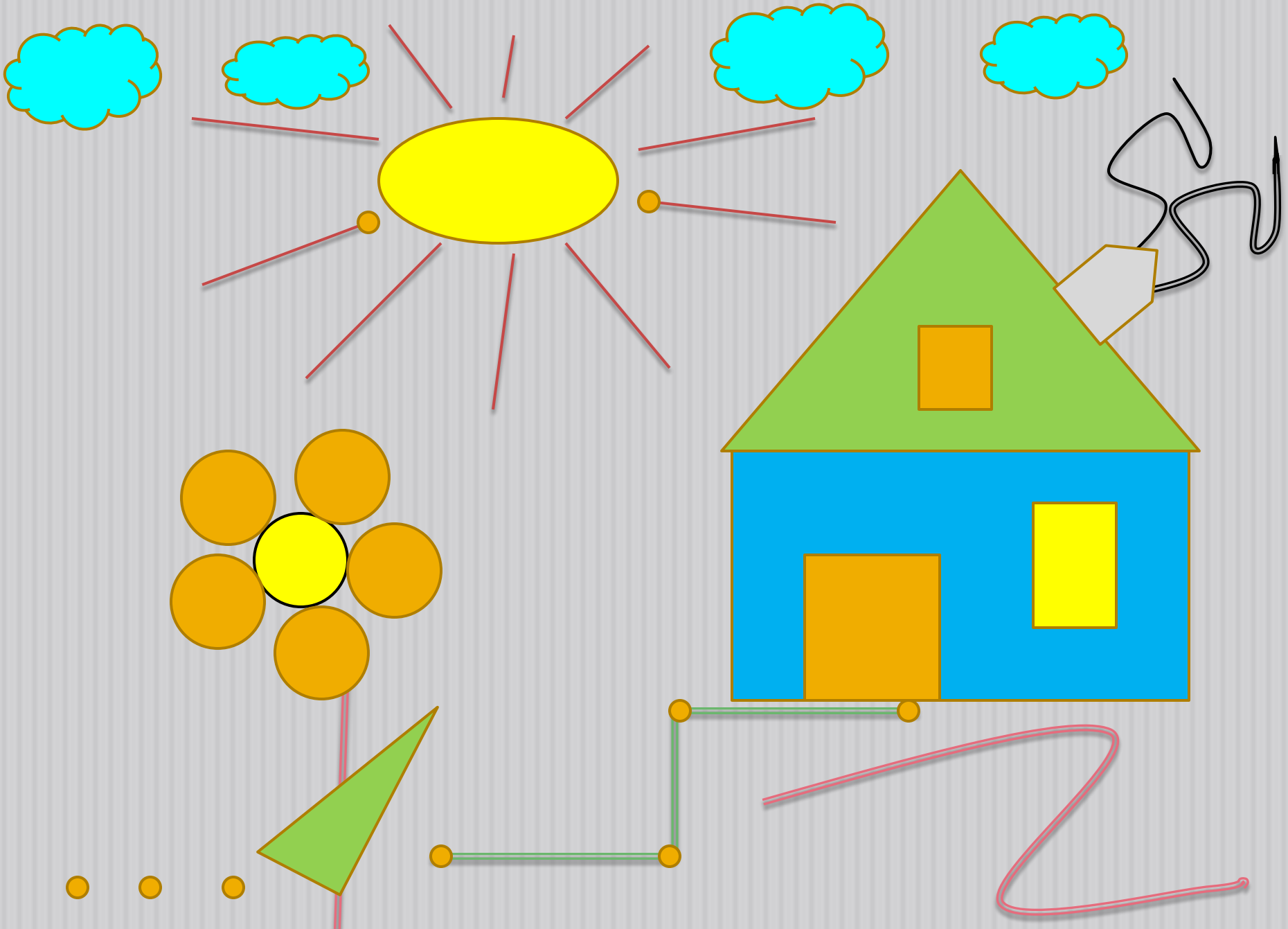

Сколько всего треугольников?

10

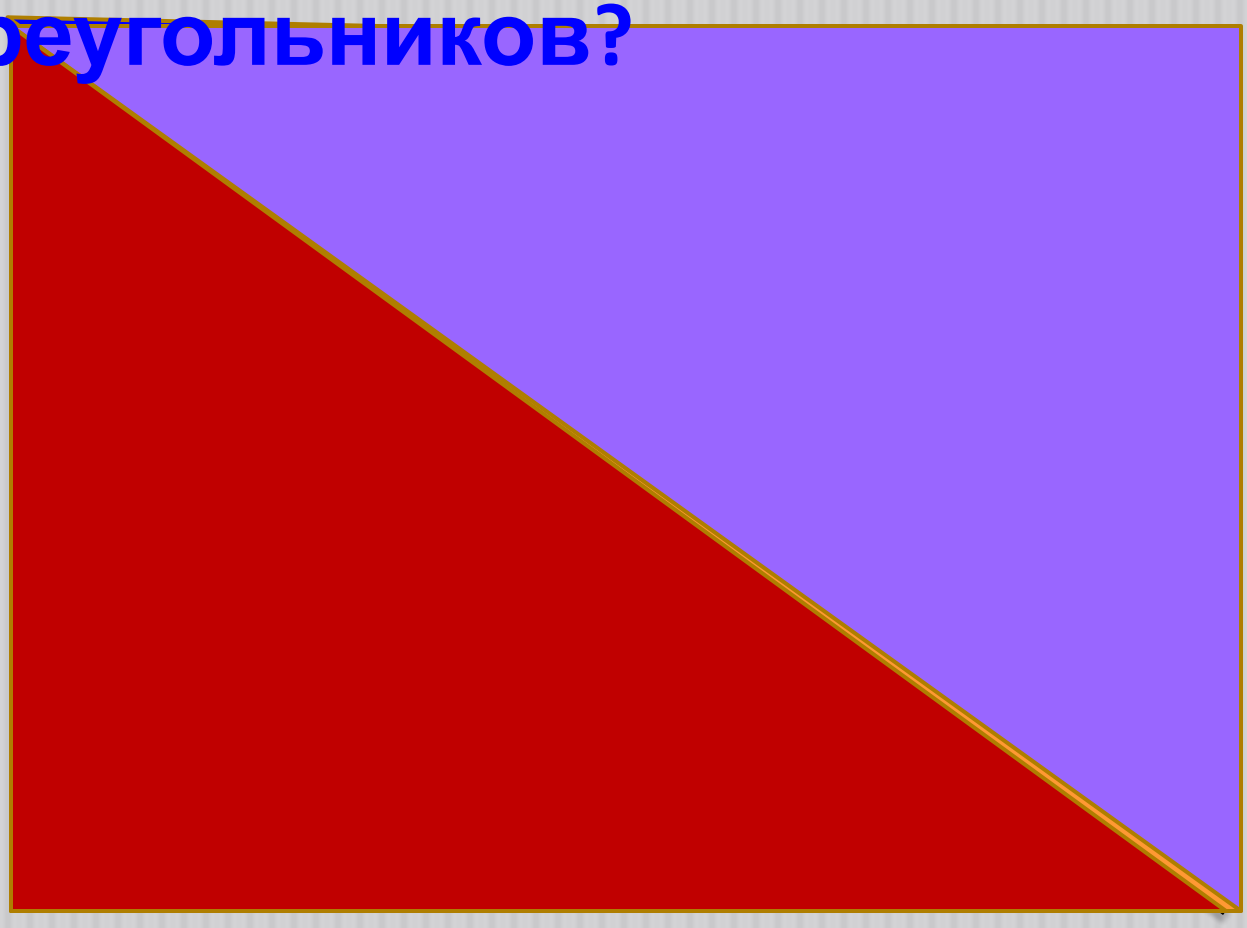

Картинки с сайтов:

-http://images.google.ru/ ;

-http://images.yandex.ru/;

-http://for-creativity.ucoz.ru/news/2009-02-15-1689 фон;