Угол. Виды углов.

Математика.

4 класс

Филиппова Ирина Евгеньевна

ГБОУ СОШ № 277

Г. Санкт -Петербург

Цель урока:

- Образовательная:
- - познакомить с новыми понятиями:

  угол, вершина угла, стороны угла,

  тупой угол, острый угол, прямой угол;

  - учить находить прямой угол среди

  других углов;

  - закреплять знания о геометрических

  фигурах.

- Развивающая:

- развивать логическую речь учащегося,

внимание, логическое мышление;

- развивать умение правильно форму-

лировать свои мысли в процессе

обобщения.

- Воспитательная:

  - воспитывать интерес к изучаемому

  предмету.

Устный счет.

Как важно уметь без ошибок считать

И цифры правильно писать.

Потому что без точного счёта

Не сдвинется с места любая работа.

Тест.

1. Найди верный ответ. Если 700 увеличить на 200, то получится:

   а) 500 б) 600 в) 900

2. Найди верный ответ. Уменьшаемое – 9 сотен, вычитаемое – 4 сотни, значение разности:

   а) 7600 б) 500 в) 13 сотен

3. Найди верный ответ. Если 230 увеличить в три раза, то получится:

   а) 233 б) 690 в) 630

4. Найди верный ответ. Если число 780 уменьшить в 3 раза, то получится:

а) 260 б) 783 в) 777

5. Из произведения чисел 60 и 5 вычти число 154.

а) 164 б) 146 в) 150

6. Сумма трёх слагаемых 736. Первое слагаемое 30, второе – 6.Найди третье слагаемое:

а) 7 б) 70 в) 700

7. Сколько надо прибавить к числу 800, чтобы получить 870?

а) 7 б) 70 в) 700

8.

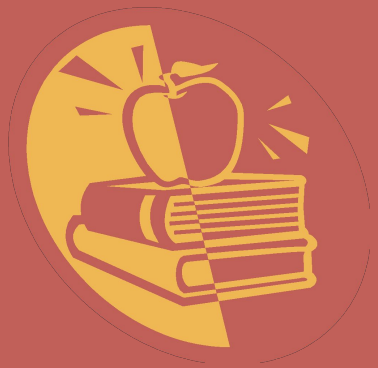

Найди верное неравенство:

а) 613 < 316 б) 631< 613 в) 163 > 136

Прямая линия и Точка.

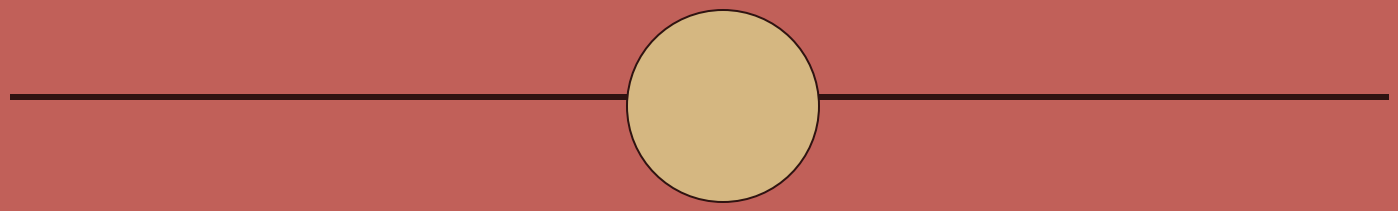

- У нас в гостях Прямая линия и волшебница Точка. Захотела Точка прогуляться по Прямой. Вдруг она остановилась и задумалась.

Как изменилась Прямая?

- И не может Точка сдвинуться с места.

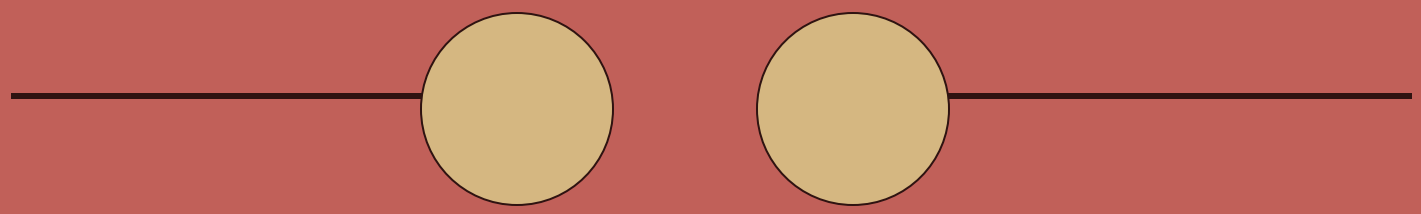

  Тогда Ножницы решили помочь и сделали так:

Что получилось?

- Не захотели Точки жить отдельно и решили соединиться.

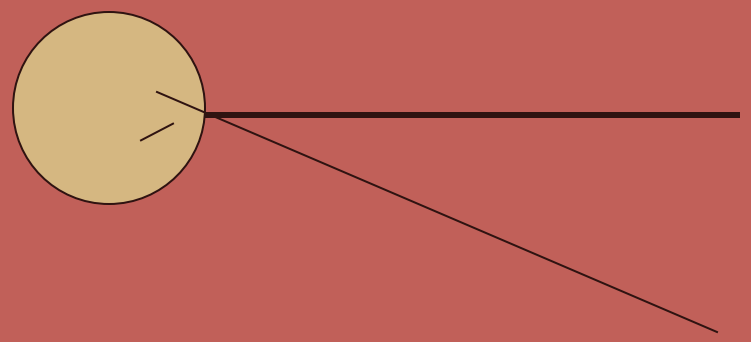

Получилось так.

На что это похоже?

- УГОЛ – это геометрическая фигура, образованная двумя лучами, выходящими из одной точки.

Виды углов.

- Стала Точка важной и назвали её Вершиной угла.

А Лучи чуть-чуть обиделись. Они тоже считали себя «важными». Тогда их решили назвать сторонами угла.

Спорят Лучи друг с другом, кто из них главный.

Сближаются.

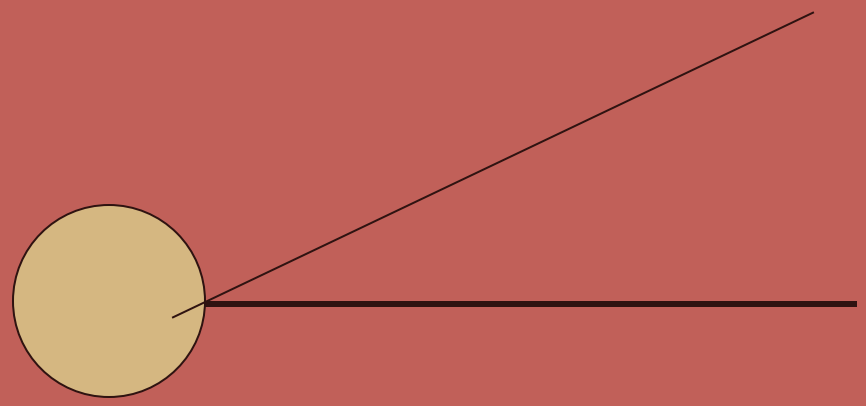

Эти углы стали называться ОСТРЫМИ.

Разбегаются.

Эти углы стали называться

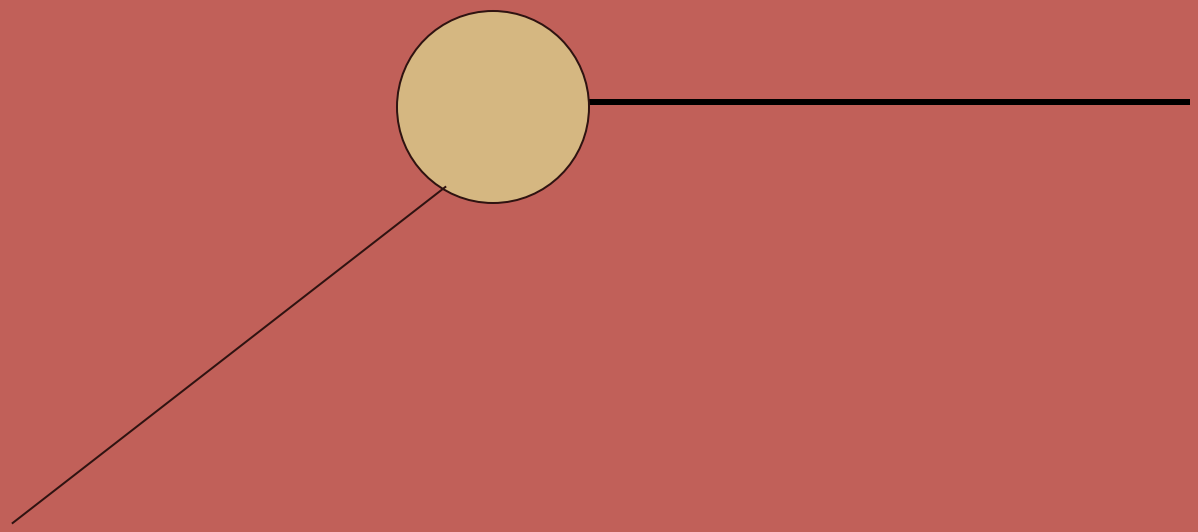

ТУПЫМИ.

А когда у Лучей проходят споры и заканчиваются ссоры, они замирают. Эти углы стали называться

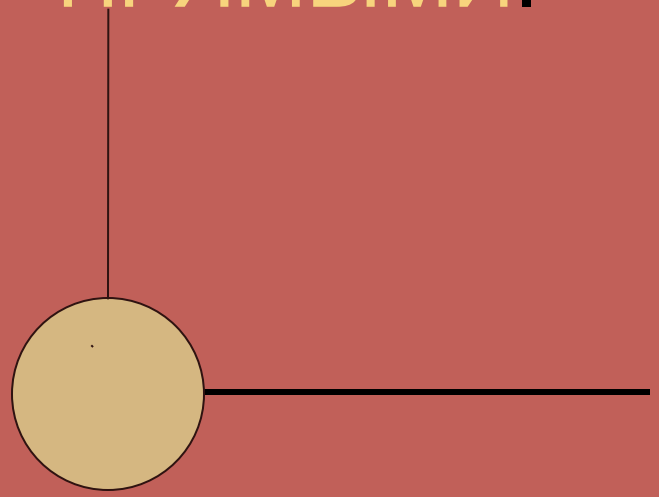

ПРЯМЫМИ.

Углы.

- Углы квадрата, прямоугольника, называются прямыми.

Углы, которые больше прямых, называются тупыми.

Углы, которые меньше прямых, называются острыми.

Практическая работа.

Задание:

1. Рассмотри углы.
2. Распредели их в три группы.

а) острые б) тупые в) прямые

1

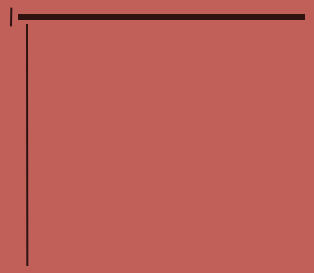

2

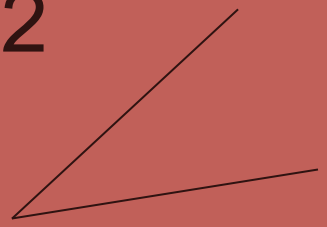

7

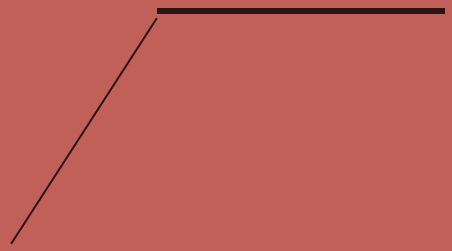

3

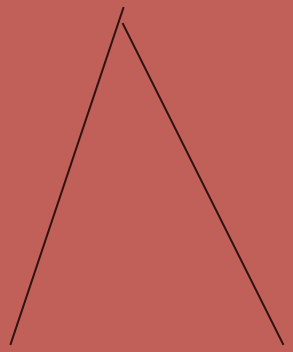

5

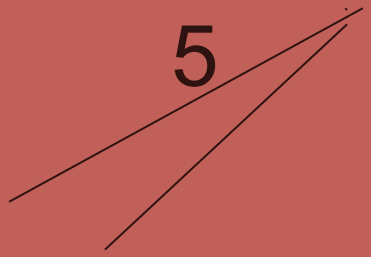

4

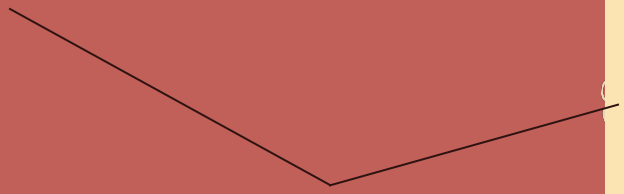

6

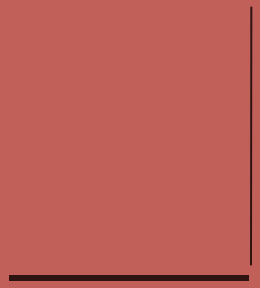

Подведение итогов.

МОЛОДЕЦ!