Урок в **5**классе

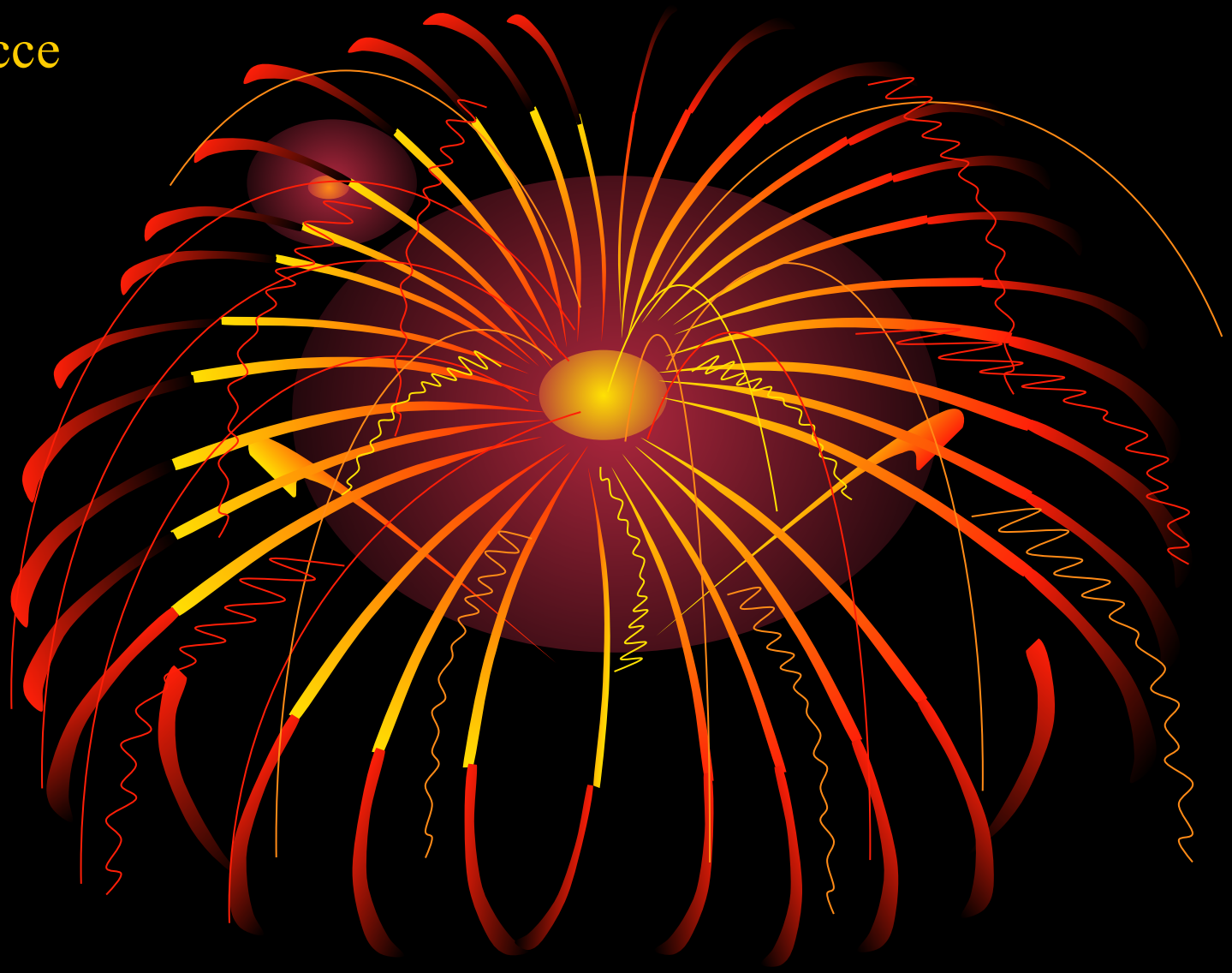

«День Победы.»

Майский праздник- День Победы
Отмечает вся страна.
Надевают наши деды
Боевые ордена.
Их с утра зовет дорога
На торжественный парад.
И задумчиво с порога
Вслед им бабушки глядят.

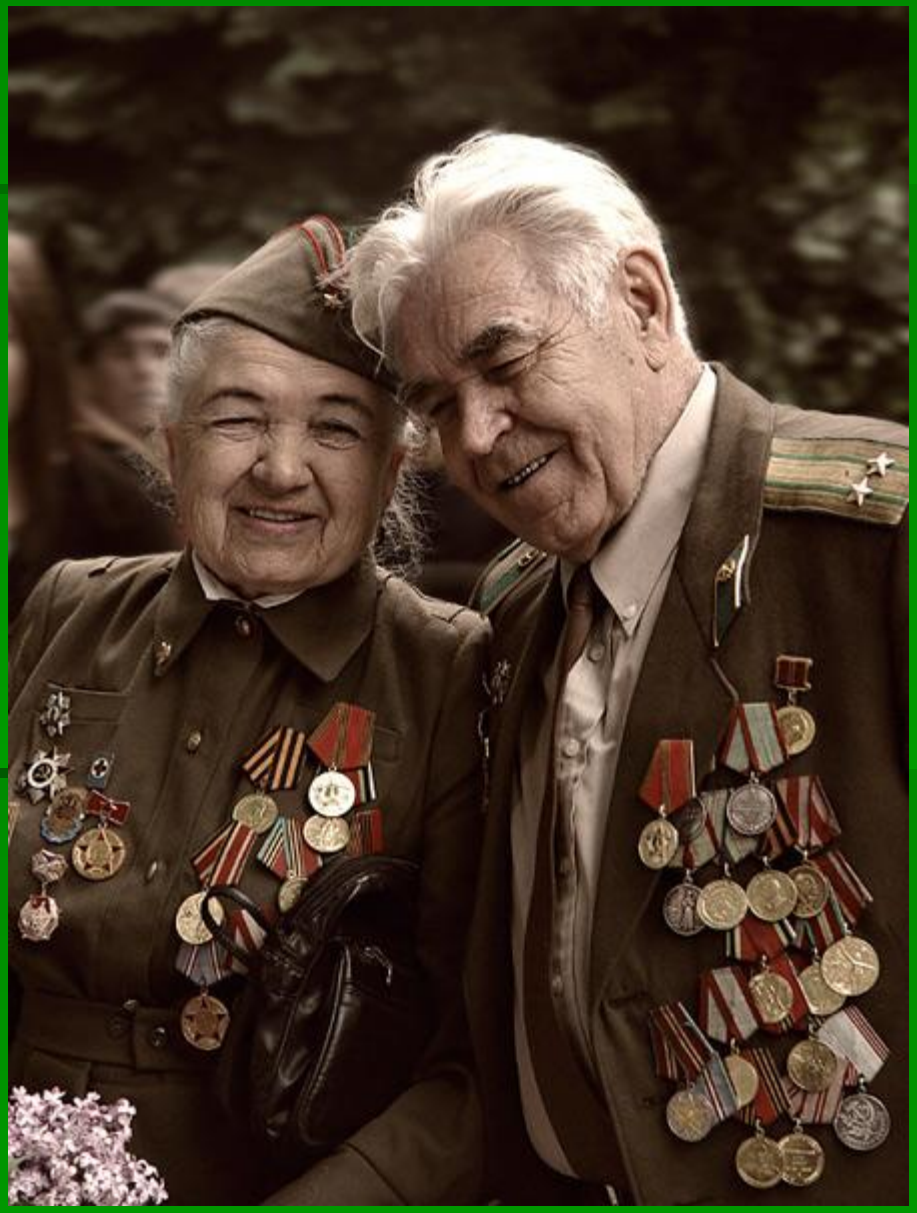

- 1941год, июнь, 22…

Война началась рано утром , в 4 часа, 22 июня 1941 года мощными ударами воздушных и механизированных армий Германии.

И от моря и до моря встали русские полки.
Встали с русскими едины белорусы, латыши,
Люди вольной Украины, и армяне, и грузины,
Молдаване, чуваши - все советские народы
против общего врага.

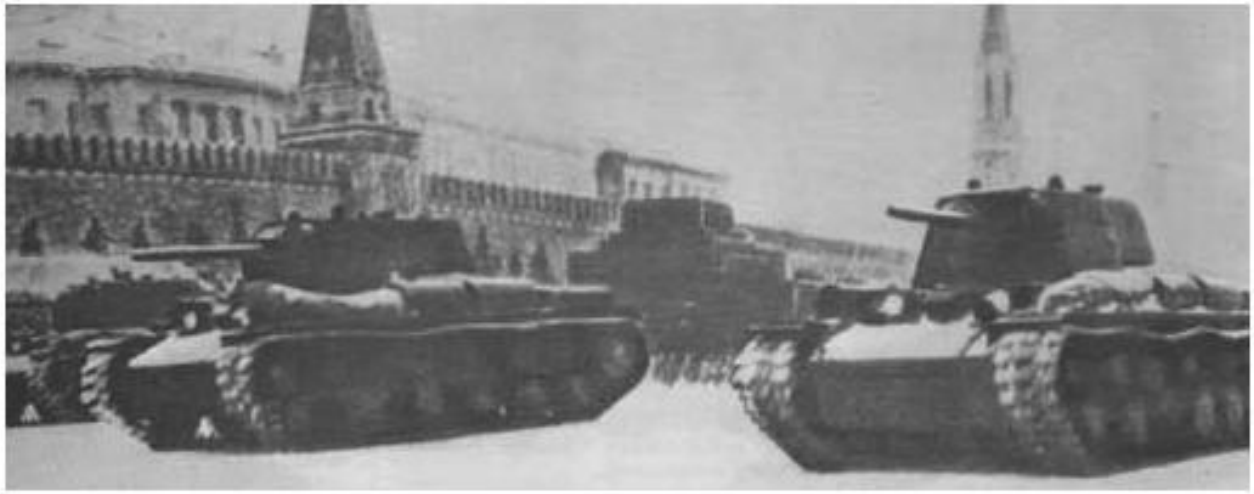

С Красной площади танки направляются на фронт

- Задача №1.

Уже в первый день немецкая авиация разбомбила ___ аэродромов и уничтожила на земле и воздухе ____ советских самолетов.

Выполните вычисления и заполните пропуски в тексте.

Аэродромов: 125 · 8:25 +26

Самолетов: (600 · 0,15+60) · 8

План нападения на СССР был утвержден Гитлером 18 декабря 1940 года.

Он был рассчитан на молниеносную войну и предполагал разгром вооруженных сил СССР.

Какое название имел план Гитлера?

Выполните задания и запишите в таблицу буквы, соответствующие найденным ответам.

С: Вычислите: 5,03*10

О: Округли до десятых число 15,876

Р: Вычислите $\frac{1}{5} + 2{,}7$

А: Выполните действие : $1\frac{2}{9} + 2\frac{5}{9}$

Б: Что больше? $\frac{3}{8} \text{ или } \frac{8}{3}$

План Гитлера молниеносной войны назывался:

$\frac{8}{3}$	$3\frac{7}{9}$	2,9	$\frac{8}{3}$	$3\frac{7}{9}$	2,9	15,9	50,3	50,3	$3\frac{7}{9}$
Б	А	Р	Б	А	Р	О	С	С	А

Великая Отечественная Война

прошла в своем развитии **3** крупных периода**:**

- Начальный период (22 июня 1941г. -18 ноября 1942г.)
- Период коренного перелома (19 ноября 1942г. – конец 1943г.)
- Период освобождения (1944г. – 9мая 1945г.)

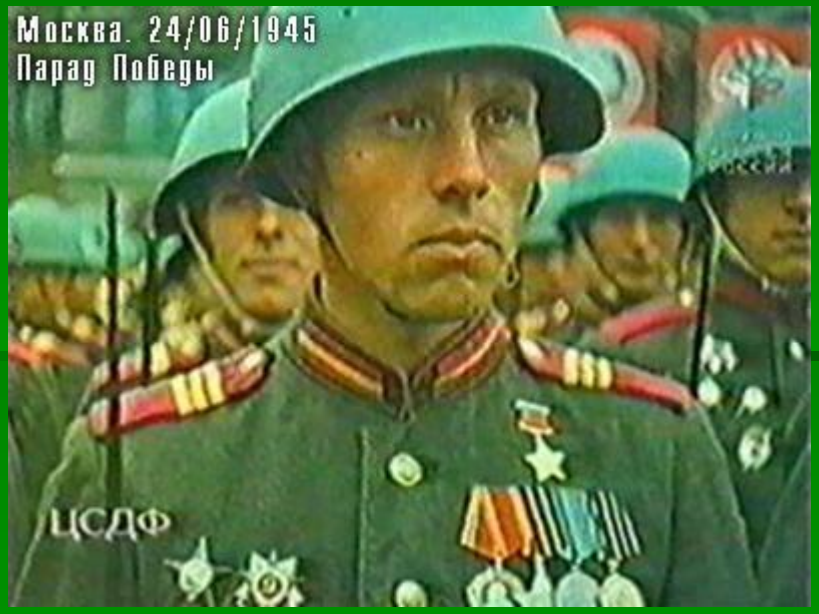

- **Задача №5**
- Во время боя командир отправил 0,4 всех своих солдат на переднюю линию боя, а остальных солдат разделил на два отряда для обороны левого и правого флангов. На левом фланге отряде было в 5 раз больше солдат, чем на правом. Сколько солдат было на правом и сколько на левом фланге, если всего у командира в подчинении было 800 солдат?

Задача №6

Наша страна понесла огромные потери в той войне.

1. 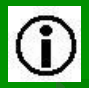 дней длилась Великая Отечественная война.

Округлите число 14,1792 до сотых, затем умножьте его на 100.

2. Было разрушено и сожжено 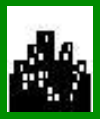 городов и посёлков,

Найдите объем прямоугольного параллелепипеда, измерения которого равны 19 см, 12 см и 7,5 см.

3. свыше 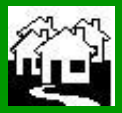 тысяч сёл и деревень нашей Родины,

Найдите 20% от числа 350.

4. оставлено без крова 25 миллионов человек. Около 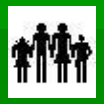 миллионов жизней советских людей унесла война…

Вычислите $2\frac{1}{5} + 30{,}3 - 6$

5. Было разрушено 84 тыс. школ, 334 высших учебных заведений, 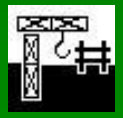 фабрик и заводов,

Вычислите площадь прямоугольной площадки для промышленного комплекса длиной 400 метров и шириной 80 метров.

6. 98 000 колхозов, музеев, клубов, институтов, школ и других организаций культуры около 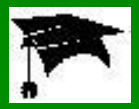 тысяч.

Решите уравнение 0,5x + 0,2x = 88,9

7. Дороги, пройденные солдатом измеряются тысячами километров…От Бреста до Москвы – 1000 км, от Москвы до Берлина – 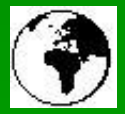 км.

Найдите число, если 42% этого числа равно 672.

8. Если за каждого погибшего во второй мировой войне объявить минуту молчания, мир молчал бы 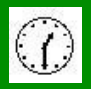 лет

Вычислите: 1 сутки=1440 минут. 1 год = 365 суток.

Заключительной битвой в Великой Отечественной войне стала Берлинская битва (16 апреля – 8 мая 1945 года). 2 мая капитулировал Берлин. В тот же день в поместье Карлсхорсте представители армий СССР, США, Англии, Франции с одной стороны и поверженная Германия с другой стороны подписали акт о безоговорочной капитуляции гитлеровской Германии и ее вооруженных сил.

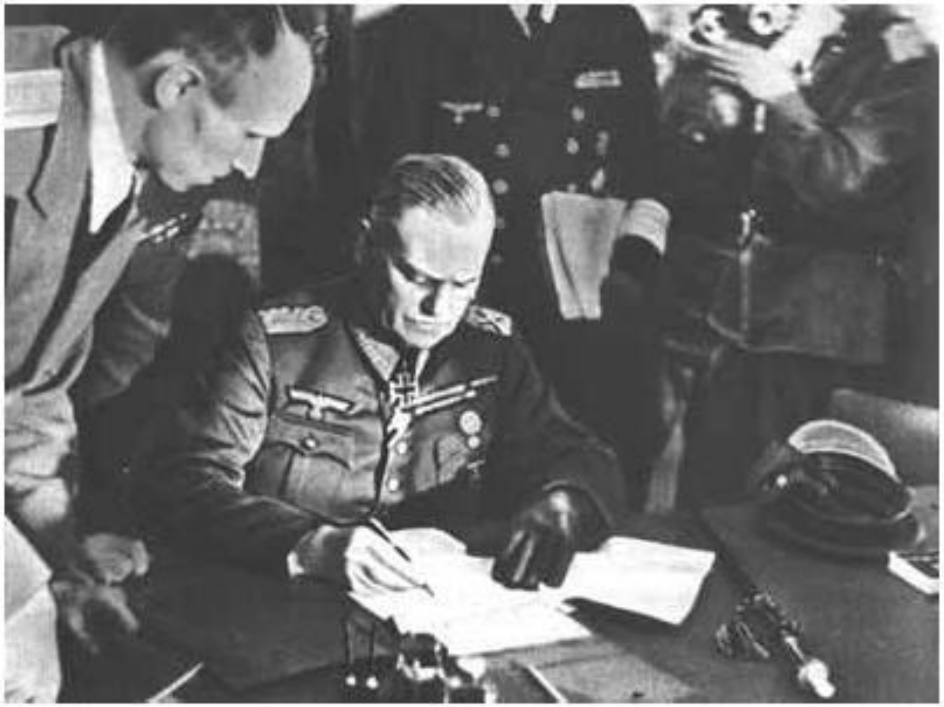

Начальник генерального штаба Верховного главнокомандования вермахта В. Кейтель подписывает Акт о безоговорочной капитуляции Германии

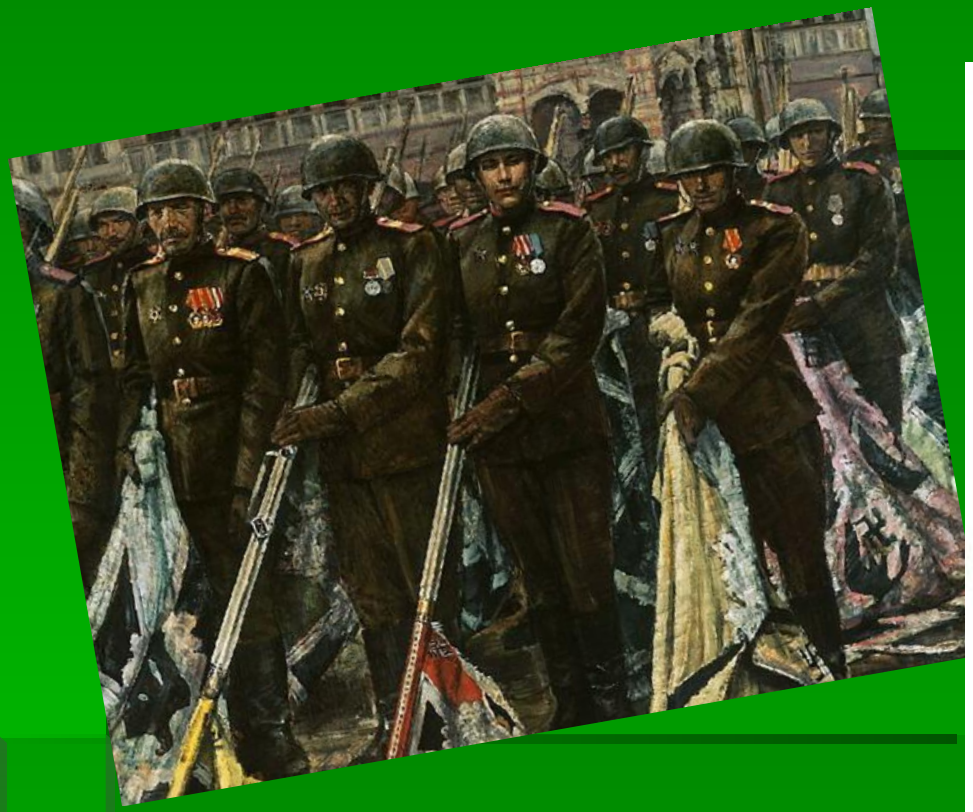

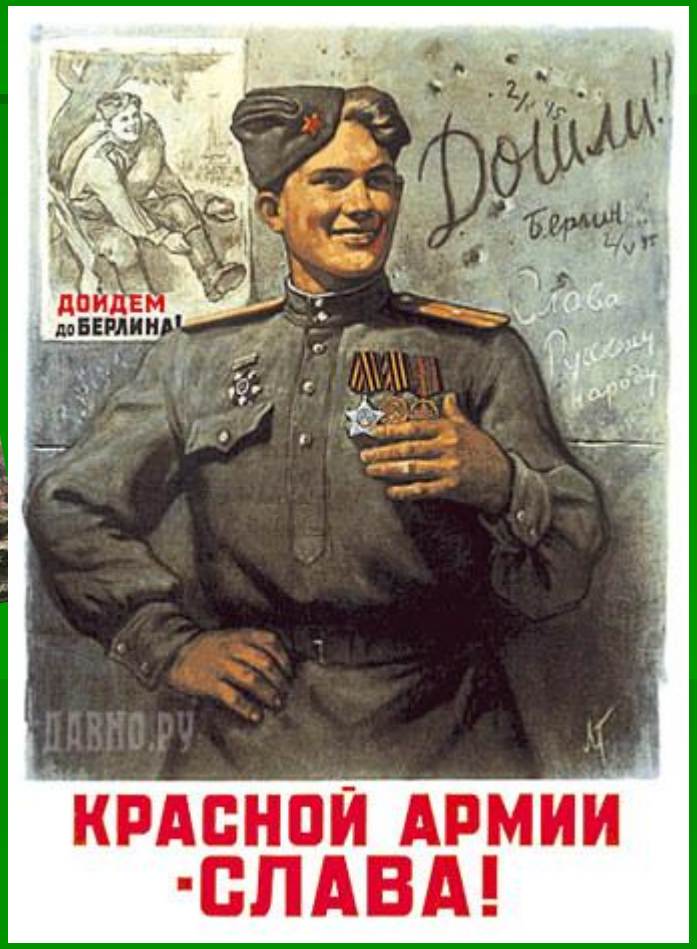

9 мая 1945 г. Москва салютовала победителям. 24 июня 1945 г. состоялся Парад Победы.