Единицы площади

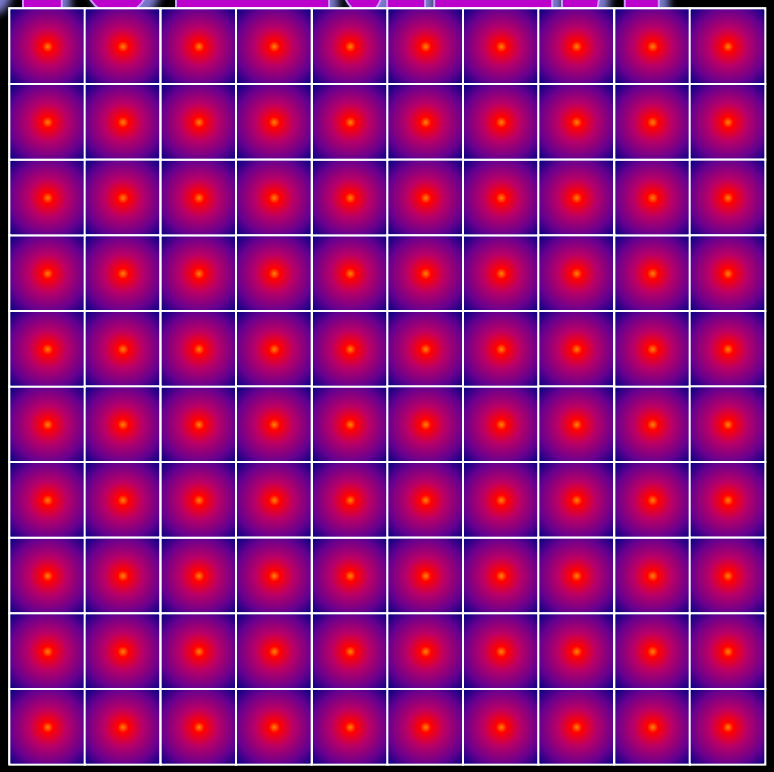

Устная работа

1. Заполните таблицу (a, b – стороны прямоугольника)

a	6 м	10 м	1 см	13 дм	15 мм
b	8 м	10 м	5 см	7 дм	15 мм
P	28 м	40 м	12 см	40 дм	60 мм
S	48 кв м	10 кв м	5 кв см	91 кв дм	225 кв мм

Устная работа

1. На футбольном поле прямоугольной формы со сторонами 100 м и 75 м скосили траву. С какой площади скошена трава?
2. Сравните величины:

1000 см и 1 м; 3 дм и 3 м;

500 м и 5 км; 300 см и 3 м;

60 мм и 6 см; 30 дм и 3 м.

Единицы площади

1. Начертите в тетради 1 кв см, 1 кв дм.
2. Начертите на доске 1 кв м.
3. Оцените площадь тетрадного листа, доски, классной комнаты.
4. Учебник п. 7.5 стр 149. Читаем!!!

Работа с учебником

1. Учебник № 694(устно), 696(устно), 697
2. № 699, 700, 702, 703, 708(устно), 709
3. РТ с. 94 - 95

Итоги

1. Какие единицы измерения площади вы знаете?

Домашнее задание

1.

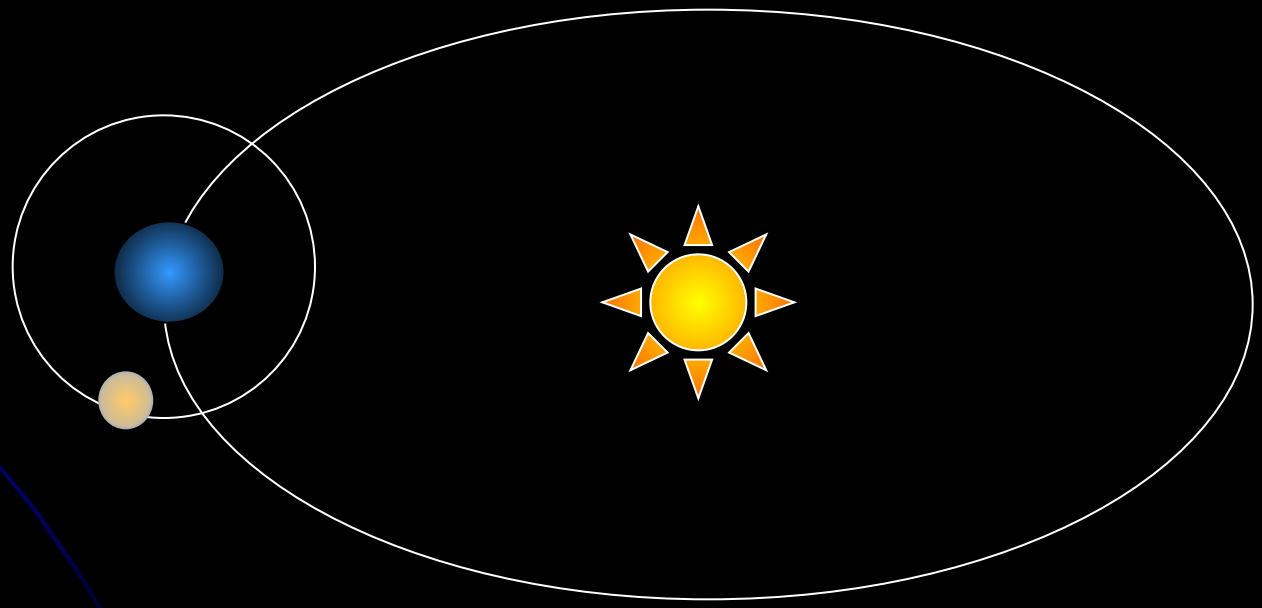

У. п.7.5, № 698, 701, 706, 704(площадь своей комнаты).