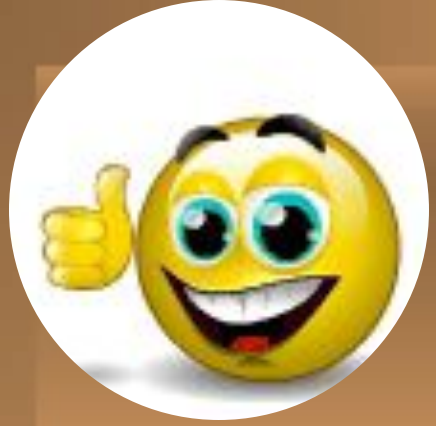

Противоположные числа

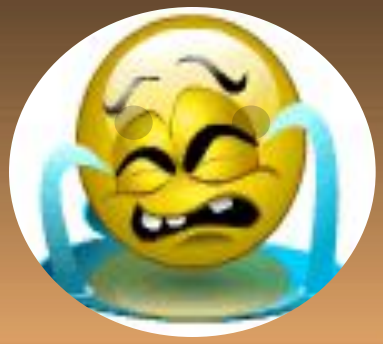

Упражнения на формирование умений определять координаты точки, выраженные обыкновенными дробями.

http://aida.ucoz.ru

Какая часть фигуры закрашена?

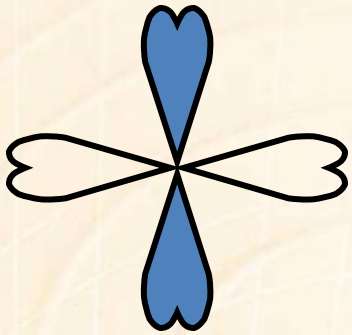

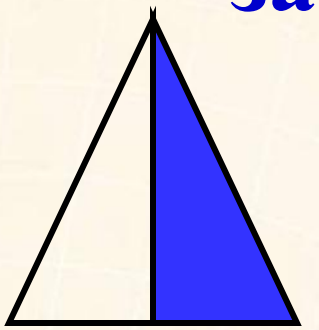

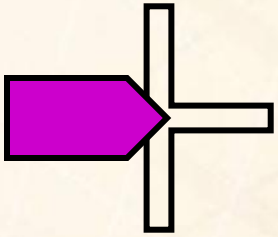

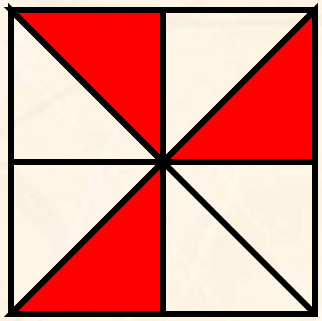

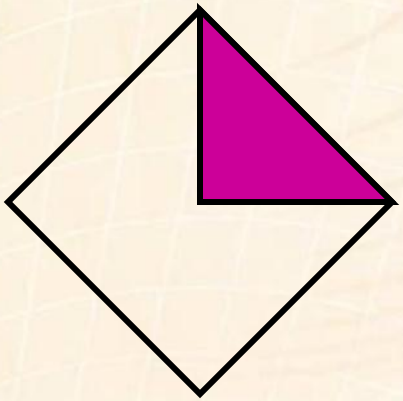

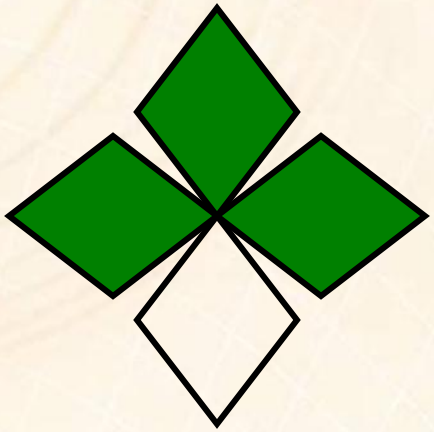

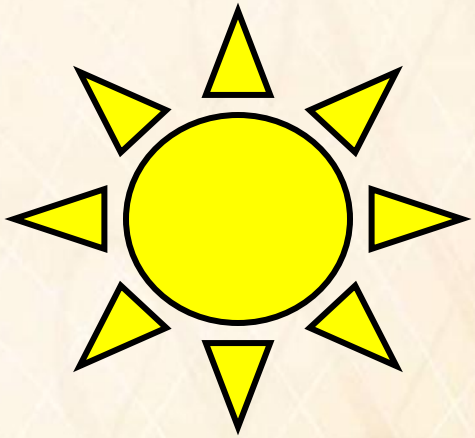

http://aida.ucoz.ru

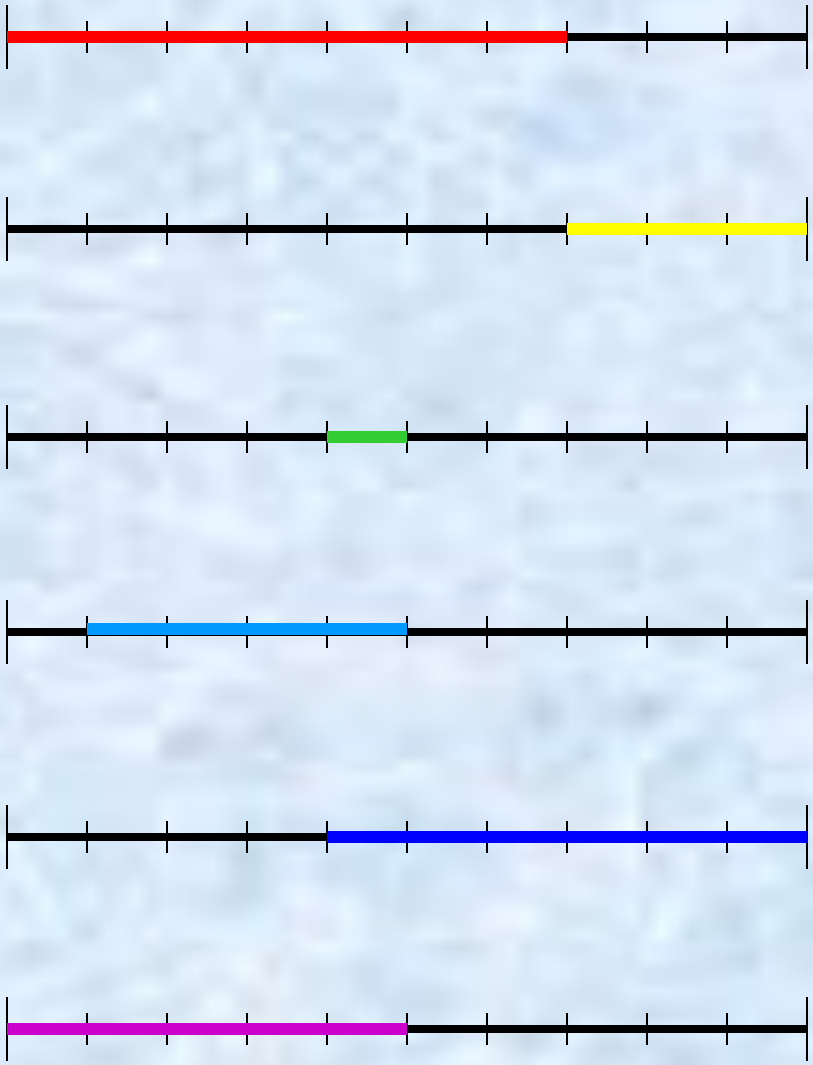

$\frac{7}{10}$

$\frac{3}{10}$

$\frac{1}{10}$

$\frac{4}{10}$

$\frac{6}{10}$

$\frac{5}{10}$

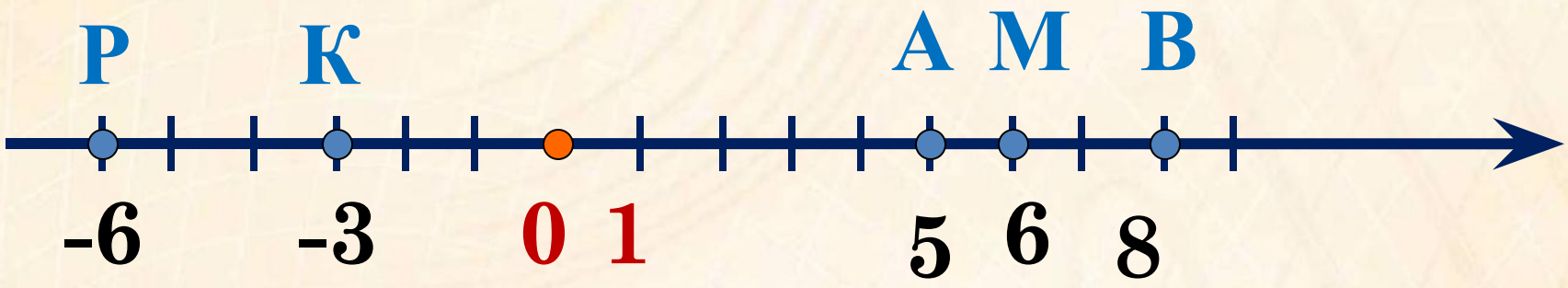

Начертите координатную прямую, приняв за единичный отрезок длину одной клетки тетради. Отметьте на этой прямой точки: А(5), Р(-6), М(6), В(8), К(-3).

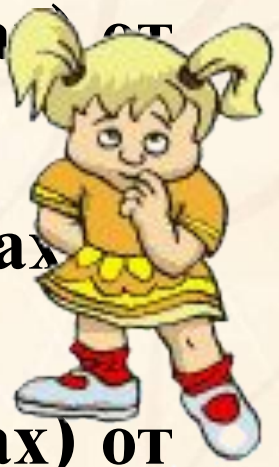

Чему равно расстояние(в единичных отрезках) от точки О до К?

Чему равно расстояние(в единичных отрезках) от точки О до Р?

Чему равно расстояние(в единичных отрезках) от точки О до М?

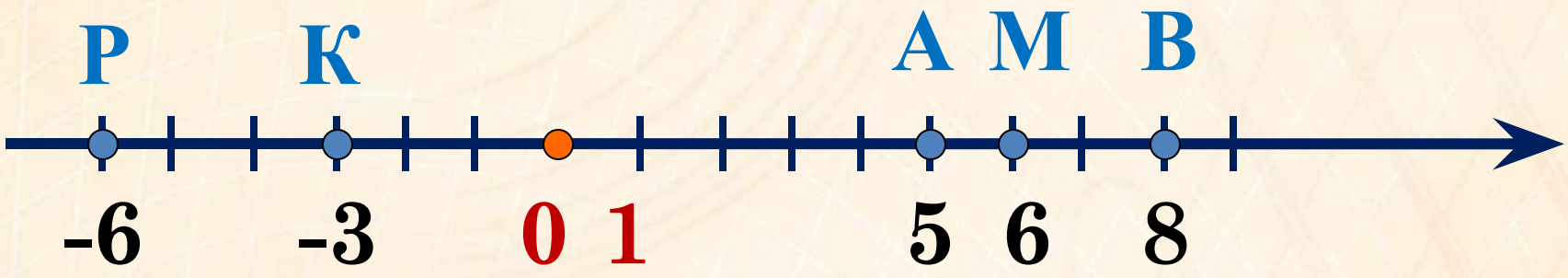

Какие точки одинаково удалены от начала отсчёта?

http://aida.ucoz.ru

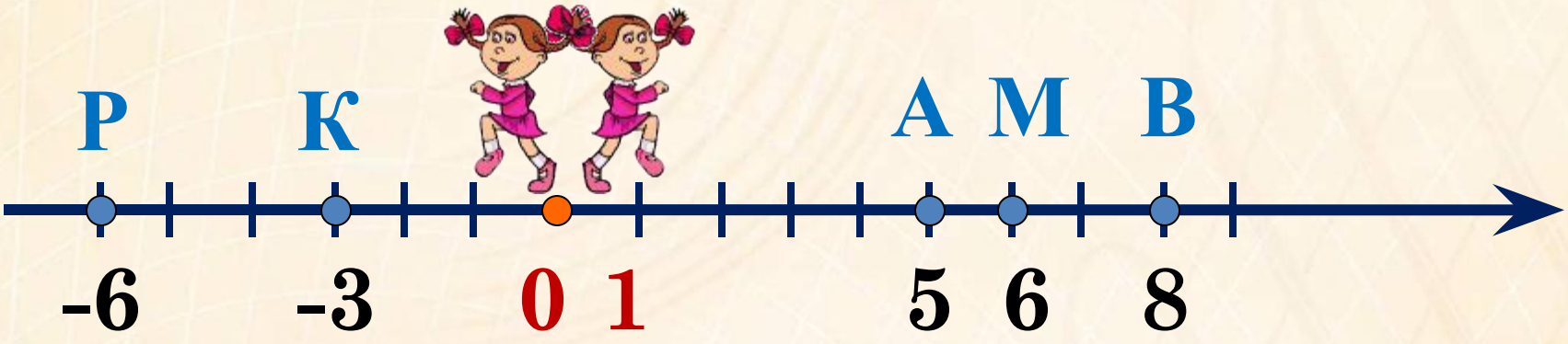

Пусть нам надо выйти из точки и пройти путь в 6км (1км = 1 ед.отрезку). В какую точку мы попадём?

Как надо двигаться, чтобы попасть в эти точки?

в противоположных направлениях

http://aida.ucoz.ru

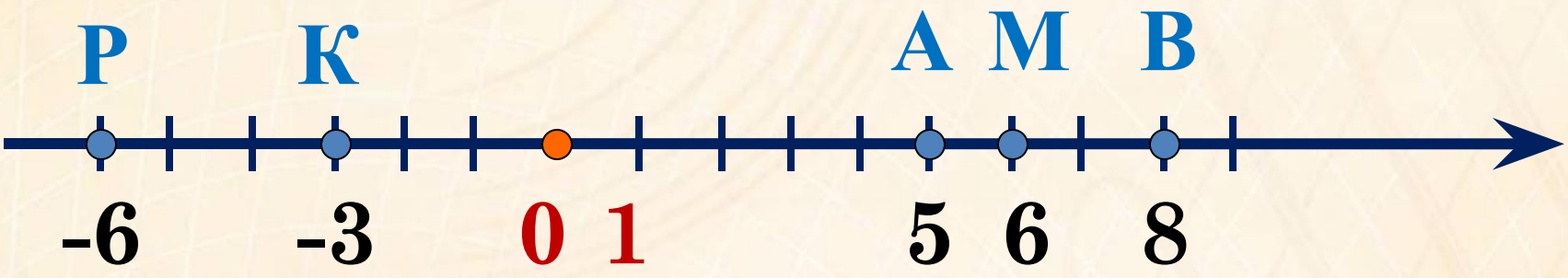

Значит, числа 6 и -6 будут противоположными. Попробуйте сформулировать определение, какие же числа называются противоположными.

Определение: **Два числа, отличающиеся друг от друга только знаками, называются противоположными.**

http://aida.ucoz.ru

Назовите число, противоположное:

17	-17
-46	46
53,6	-53,6
-8,2	8,2
0	0

Какое число, противоположное положительному числу?

Какое число, противоположное отрицательному числу?

Какое число, противоположное нулю?

http://aida.ucoz.ru

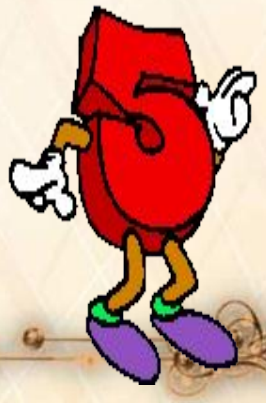

Укажите пары противоположных чисел:

5,2	0,4
-8,1	-3,8
3,8	-5,2
-0,4	8,1

http://aida.ucoz.ru

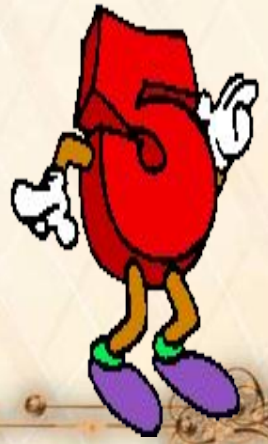

Найдите числа, <u>противоположные</u> числам:

-276; 124; -321; 62;

9; -1; 1; -7,8; -9; 0,5;

$-\frac{3}{4}$; $4\frac{3}{5}$; $-3\frac{5}{6}$, $\frac{1}{3}$.

http://aida.ucoz.ru

Какое число, противоположное числу -2?

Тогда можно записать: $-(-2) = 2$

Какое число, противоположное числу -7?

Тогда можно записать: $-(-7) = 7$

Какое число, противоположное числу $-m$?

Тогда можно записать: $-(-m) = m$

$$-(-m) = m$$

http://aida.ucoz.ru

В тетрадь:

-а – число, противоположное числу а

-(-а) – число, противоположное числу –а

-(-а) = а

http://aida.ucoz.ru

Поставьте вместо * такое число, чтобы получилось верное равенство:

$-(-4)=*$ 4

$-(-*)=7$ 7

$5,1=-*$ -5,1

$0=-*$ 0

$-(-3,7)=*$ 3,7

$-(-*)=-3$ -3

$2\frac{3}{5}=-*$ $-2\frac{3}{5}$

Самостоятельно выполните №927 из учебника.

http://aida.ucoz.ru

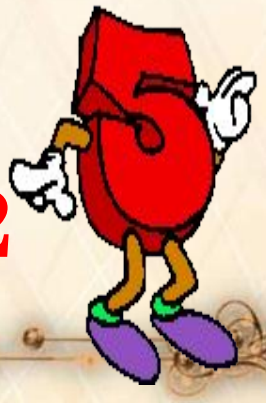

Если x = 32, то –x= -32

Если - x = 32, то x= -32

Если - x = - 32, то x= 32

Если x = - (-32) , то x= 32

Если -x = - (-32) , то x= -32

Если x = - (- (-32)) , то x= -32

http://aida.ucoz.ru

Назовите числа, <u>обратные</u> числам:

$\frac{3}{4}$; 1,1; $2\frac{1}{3}$;

$-\frac{2}{5}$; -6; $-\frac{5}{6}$

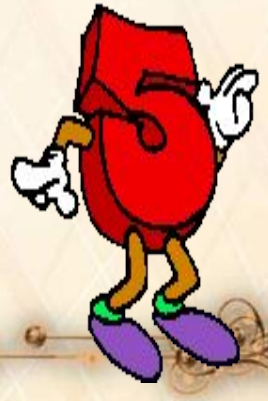

http://aida.ucoz.ru

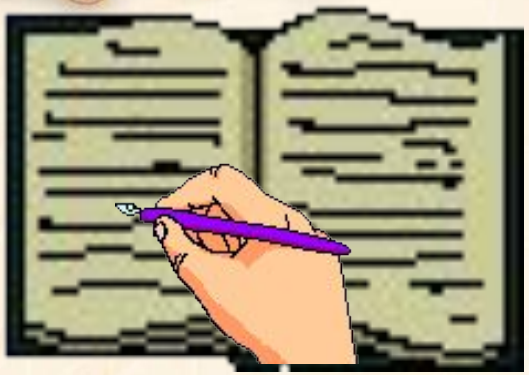

Домашнее задание №943,945(а,б),946,

http://aida.ucoz.ru